$4+4$

$6+6+6$

$4+2+4+2$

$c+d+c+d$

$5+3+5+3$

$c+в+c+в$

$6\cdot 3$

$4\cdot 2$

$c\cdot 2+d\cdot 2$

$4\cdot 2+2\cdot 2$

$(c+в)\cdot 2$

$(5+3)\cdot 2$

20-3= 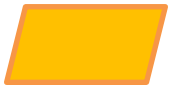

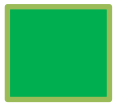 -8= 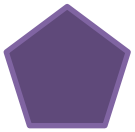

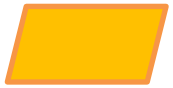 -11= 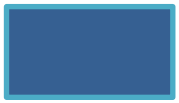

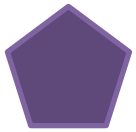 +4= 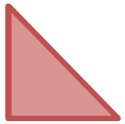

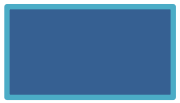 · 3= 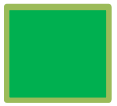

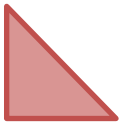 +6= 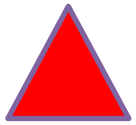

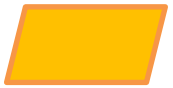	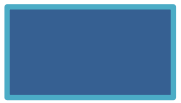	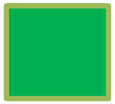	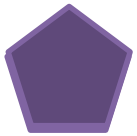	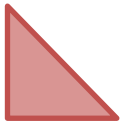	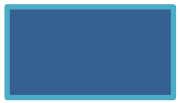	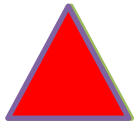	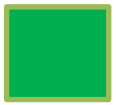
17	6	18	10	14	6	20	18
?	?	?	?	?	?	?	?

Русский алфавит

1 - А	7 - Ё	13 - Л	19 - С	25 - Ч	31 - Э
2 - Б	8 - Ж	14 - М	20 - Т	26 - Ш	32 - Ю
3 - В	9 - З	15 - Н	21 - У	27 - Щ	33 - Я
4 - Г	10 - И	16 - О	22 - Ф	28 - Ъ	
5 - Д	11 - Й	17 - П	23 - Х	29 - Ы	
6 - Е	12 - К	18 - Р	24 - Ц	30 - Ь	

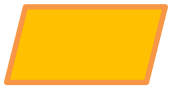	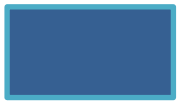	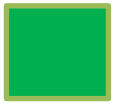	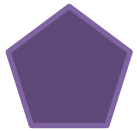	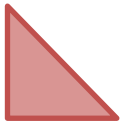	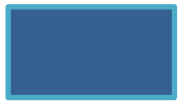	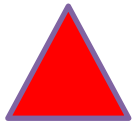	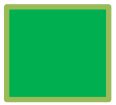
17	6	18	10	14	6	20	18
П	Е	Р	И	М	Е	Т	Р

Периметр прямоугольника.

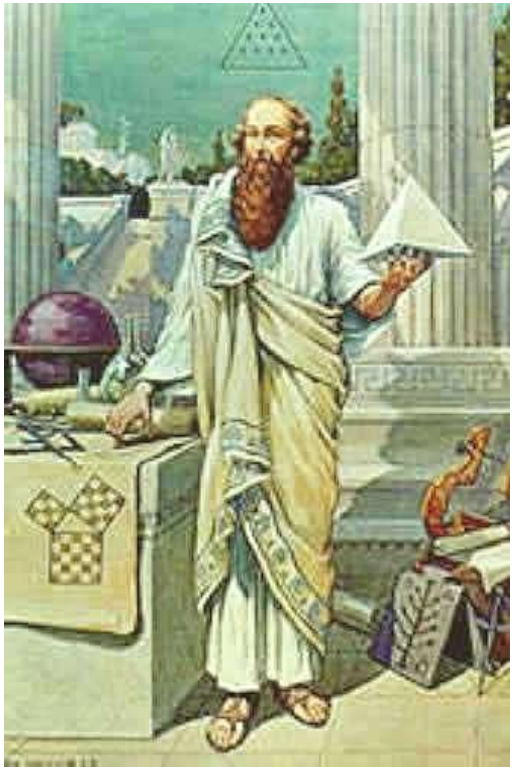

Периметр- это сумма длин всех сторон.

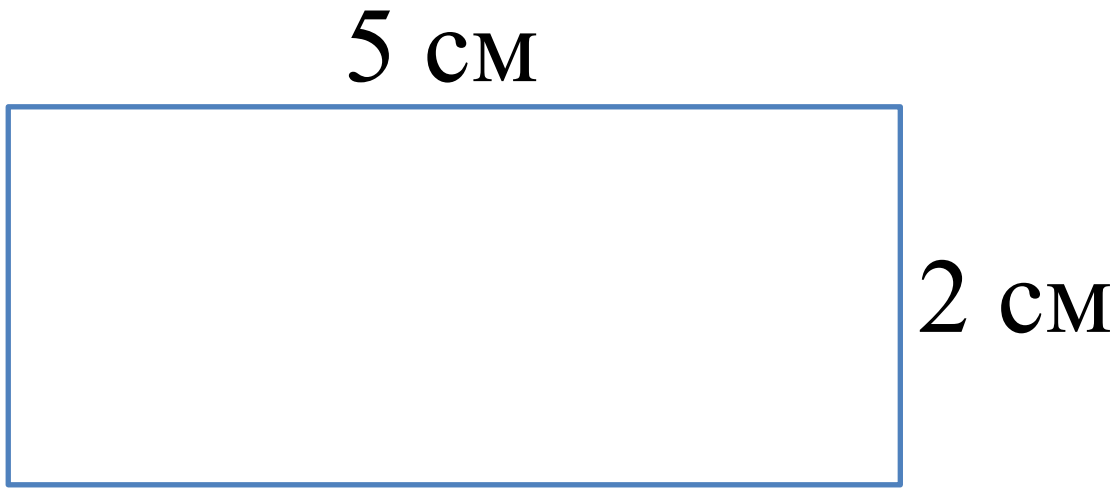

Периметр- измерение вокруг.

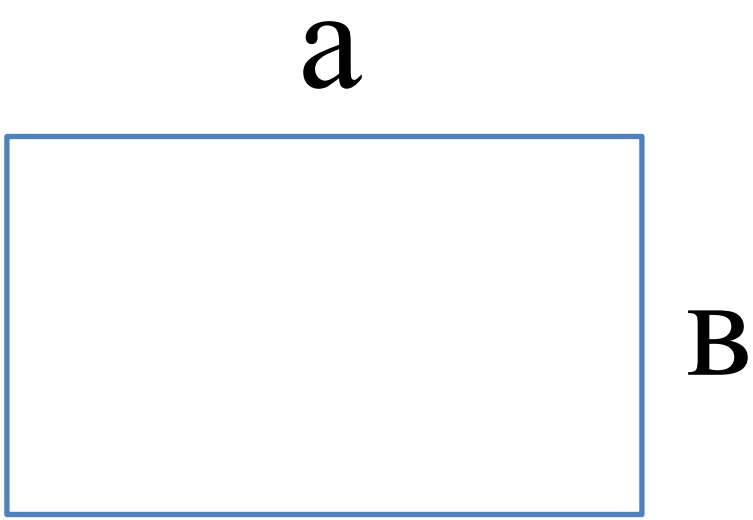

5 см
2 см

$$P = a+в+a+в$$

$$P = a \cdot 2+в \cdot 2$$

$$P = (a+в) \cdot 2$$

$$P = 4+3+4+3=14(\text{см})$$

$$P = 4 \cdot 2+3 \cdot 2=14(\text{см})$$

$$P = (4+3) \cdot 2=14(\text{см})$$

Домашнее задание.

1. Найдите периметр одной из своих комнат в доме и запишите решение разными способами.
2. Стр. 52 № 2