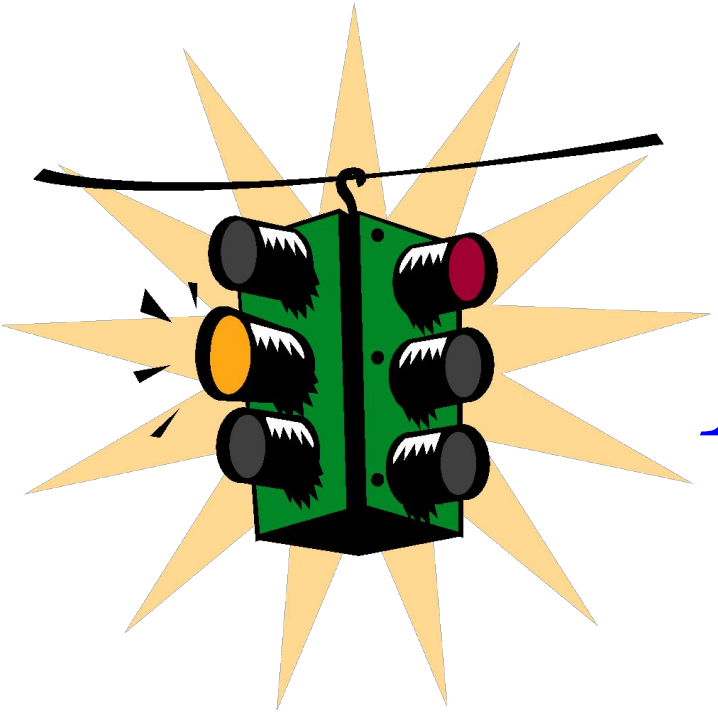

Викторина

по

ПДД

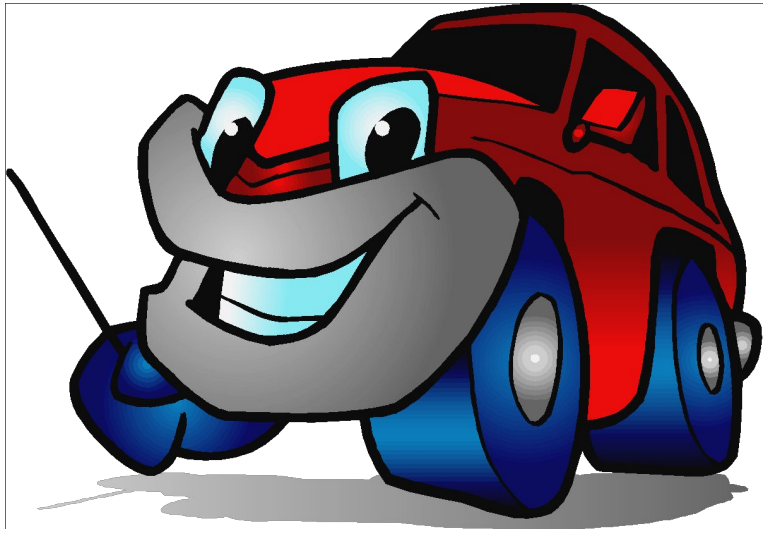

1.

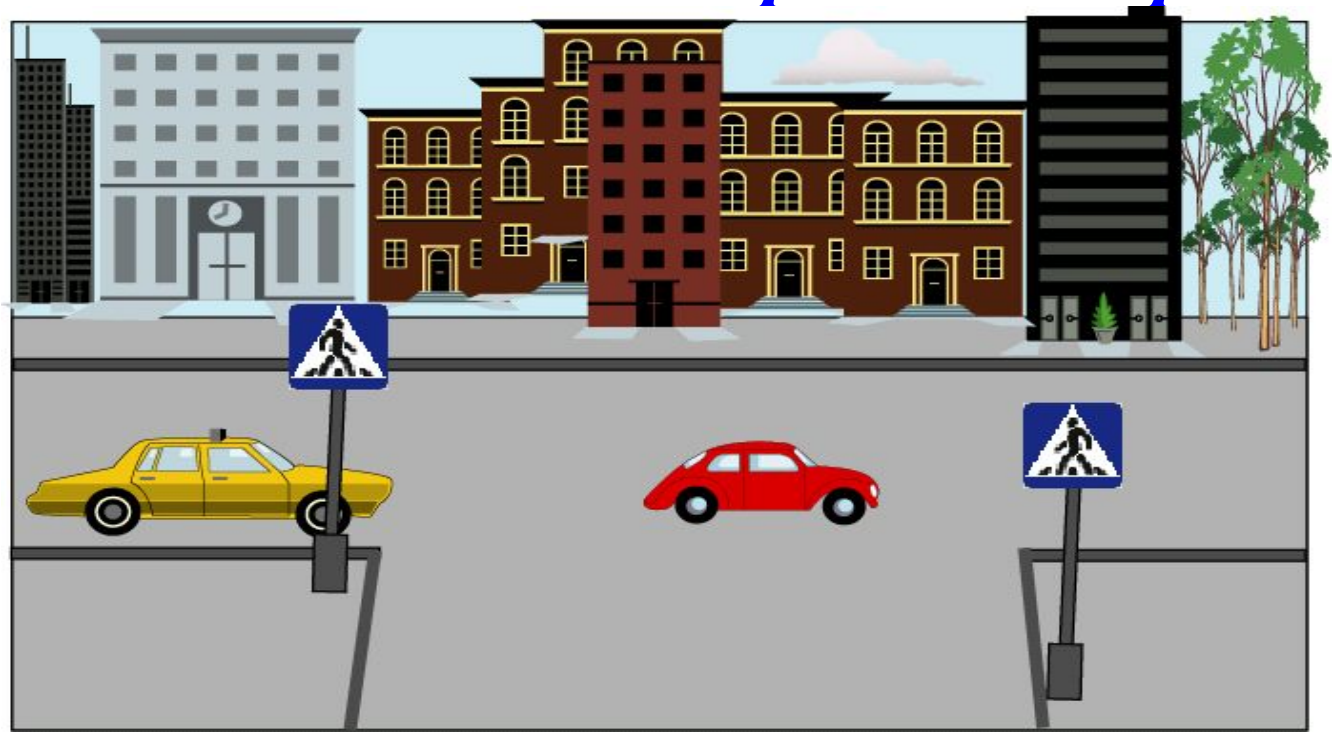

Какой пешеходный переход изображён?

1 Необозначенный, нерегулируемый.

2 Обозначенный, регулируемый

3 Необозначенный, регулируемый

4 Обозначенный, нерегулируемый

2. Какого дорожного знака не существует?

1

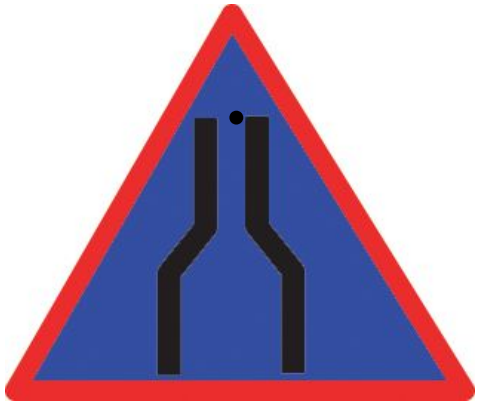

2

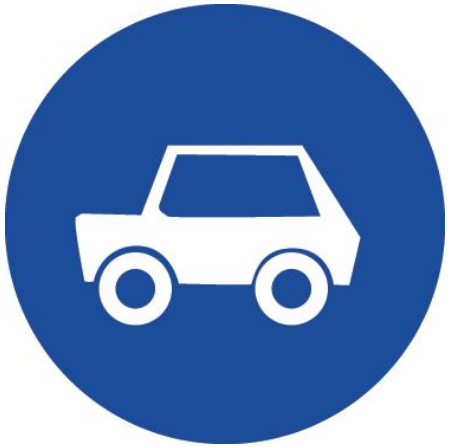

3

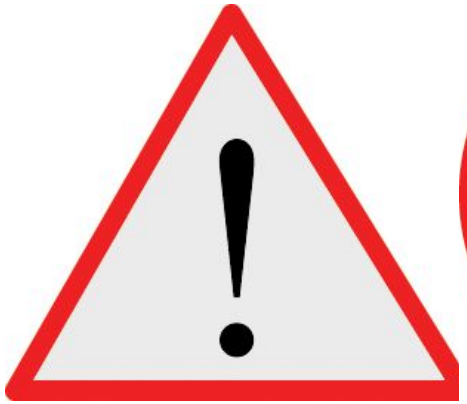

4

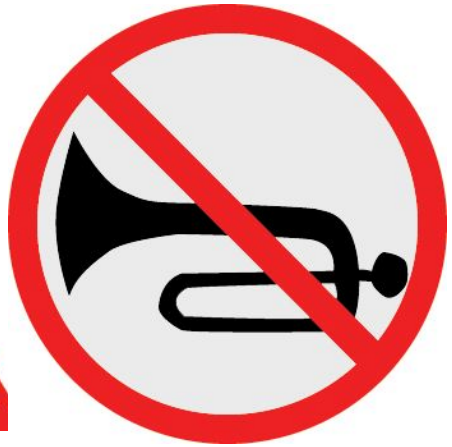

1 2 3 4

3.

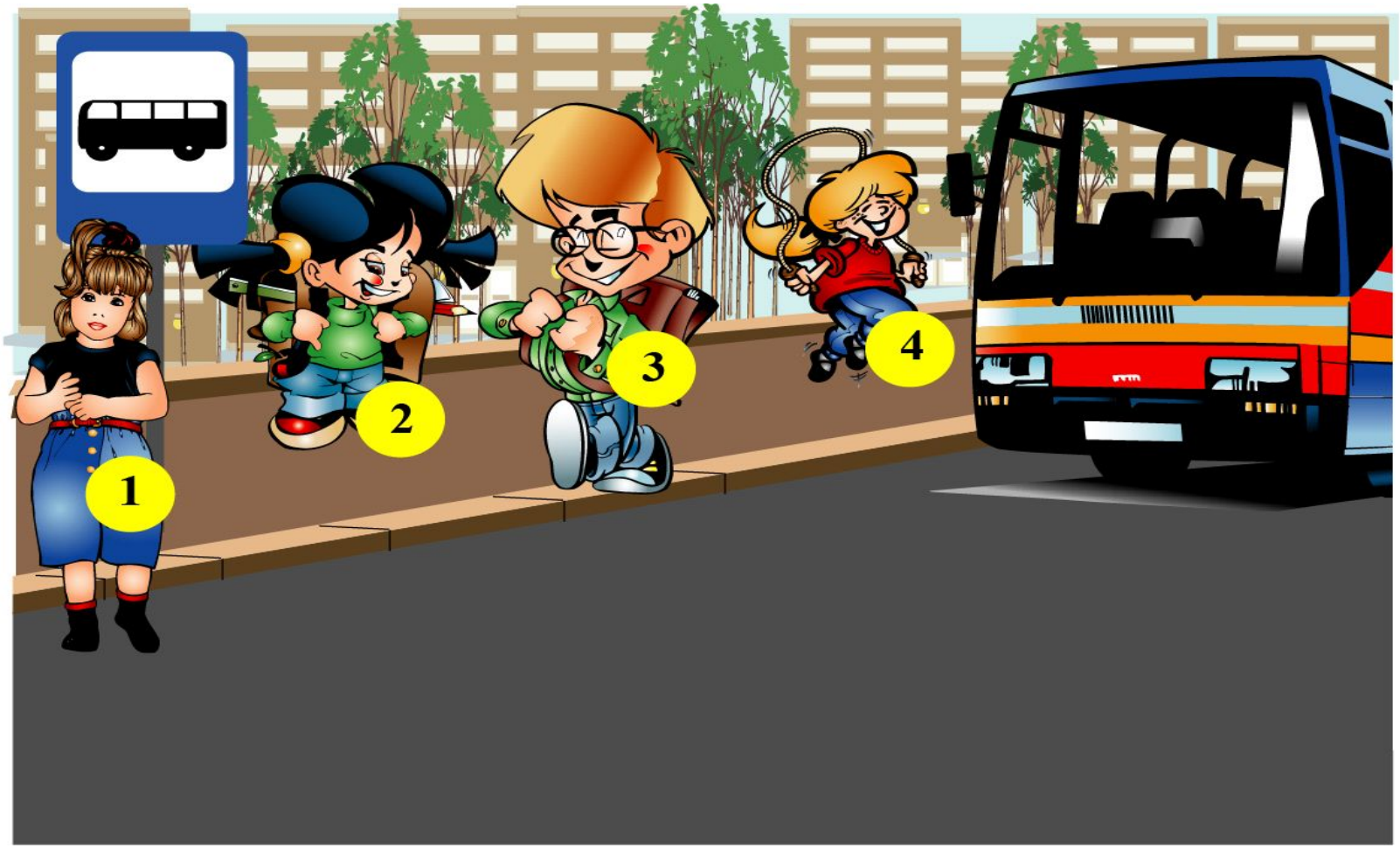

Кто из детей соблюдает правила поведения на остановке?

1 2 3 4

4.

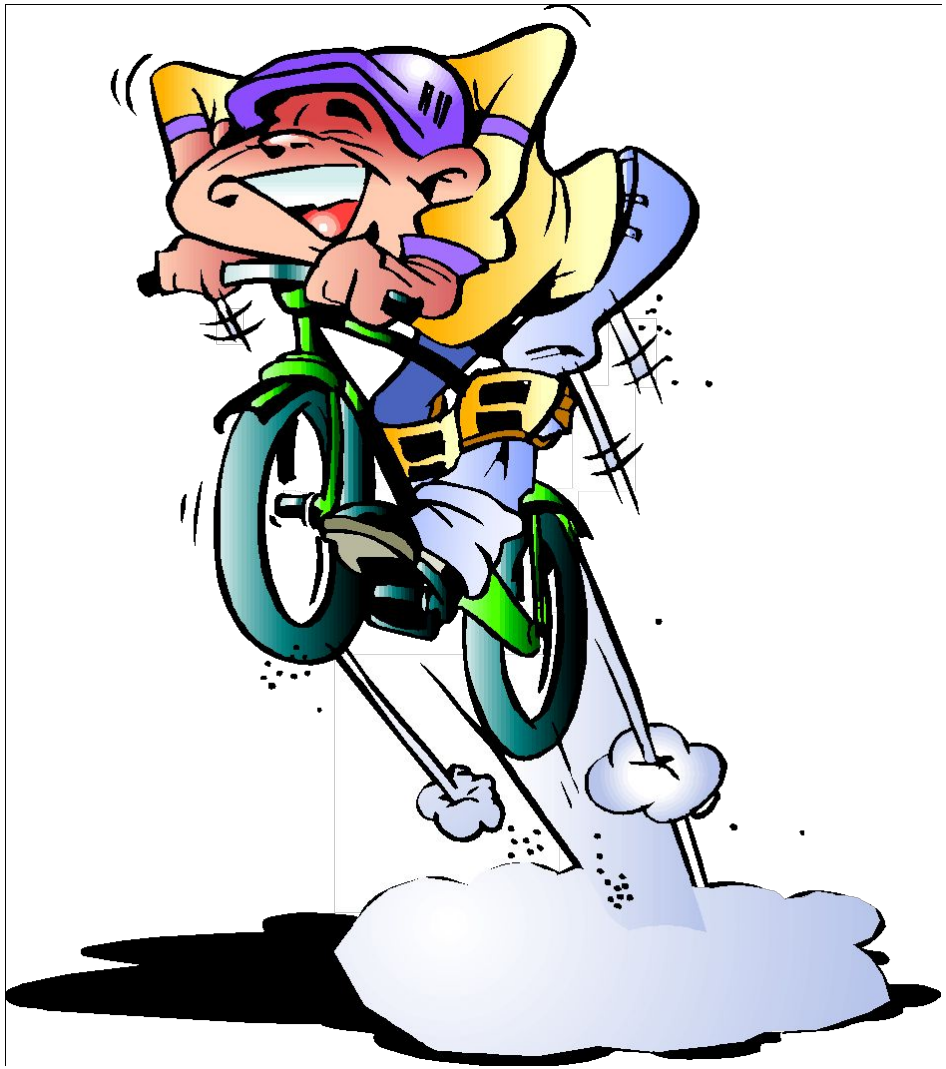

С какого возраста разрешается управлять велосипедом при движении по дорогам?

1 — 12 лет

2 — 14 лет

3 — 16 лет

4 — 18 лет

5.

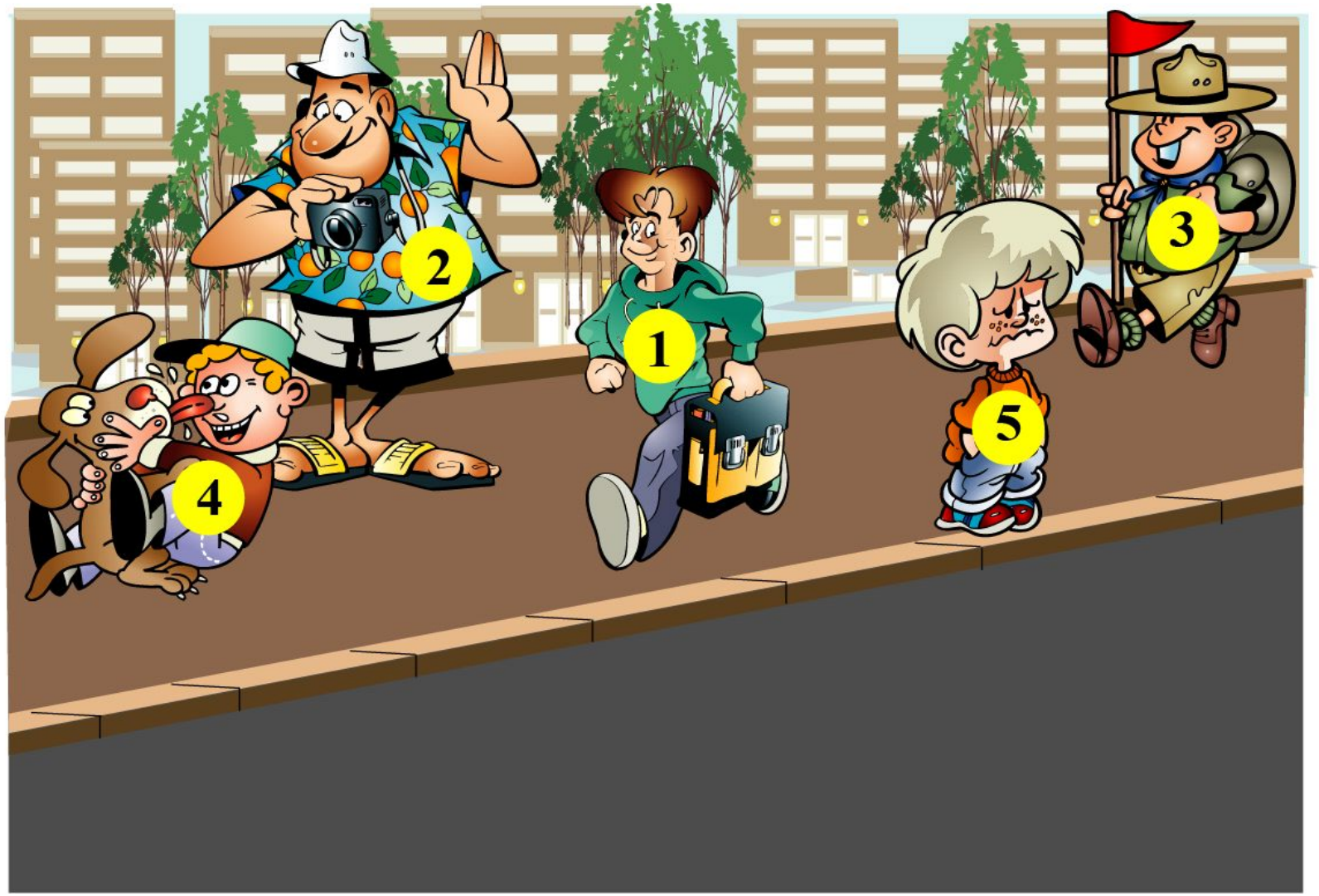

Кто правильно ведёт себя на тротуаре?

1 2 3 4 5

6.Поставь знак

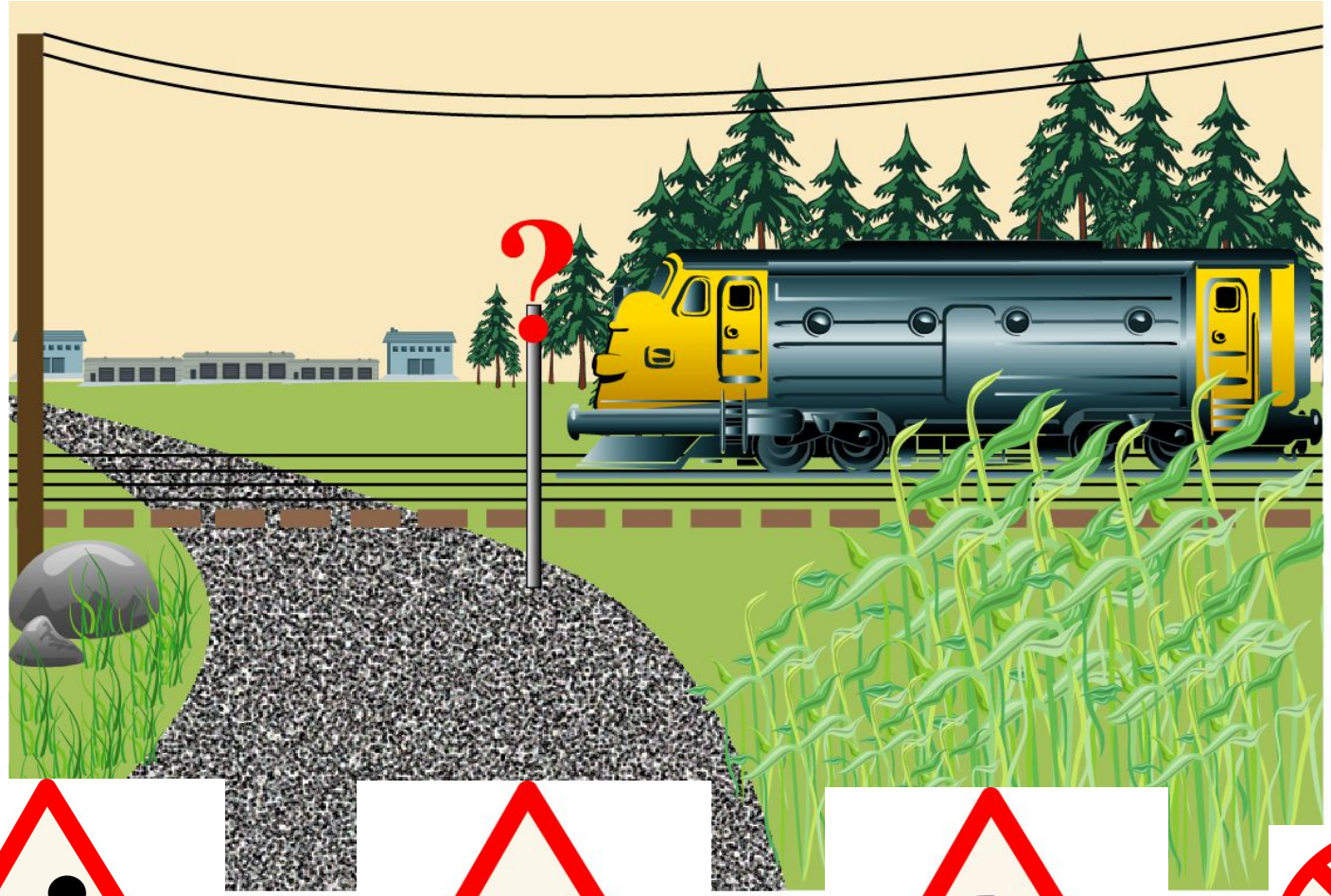

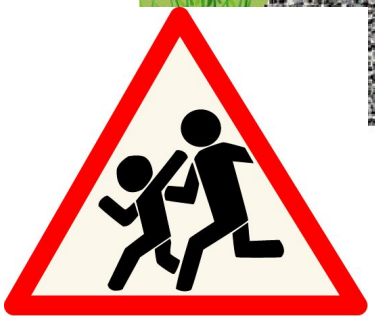

1

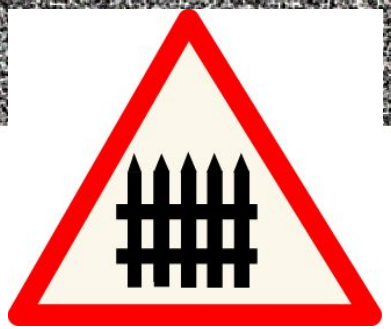

2

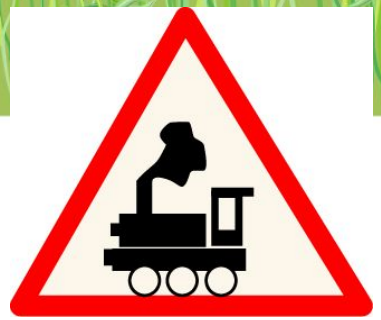

3

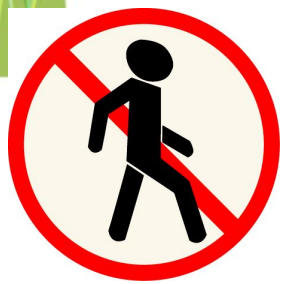

4

7. Какой дорожный знак нужно **установить?**

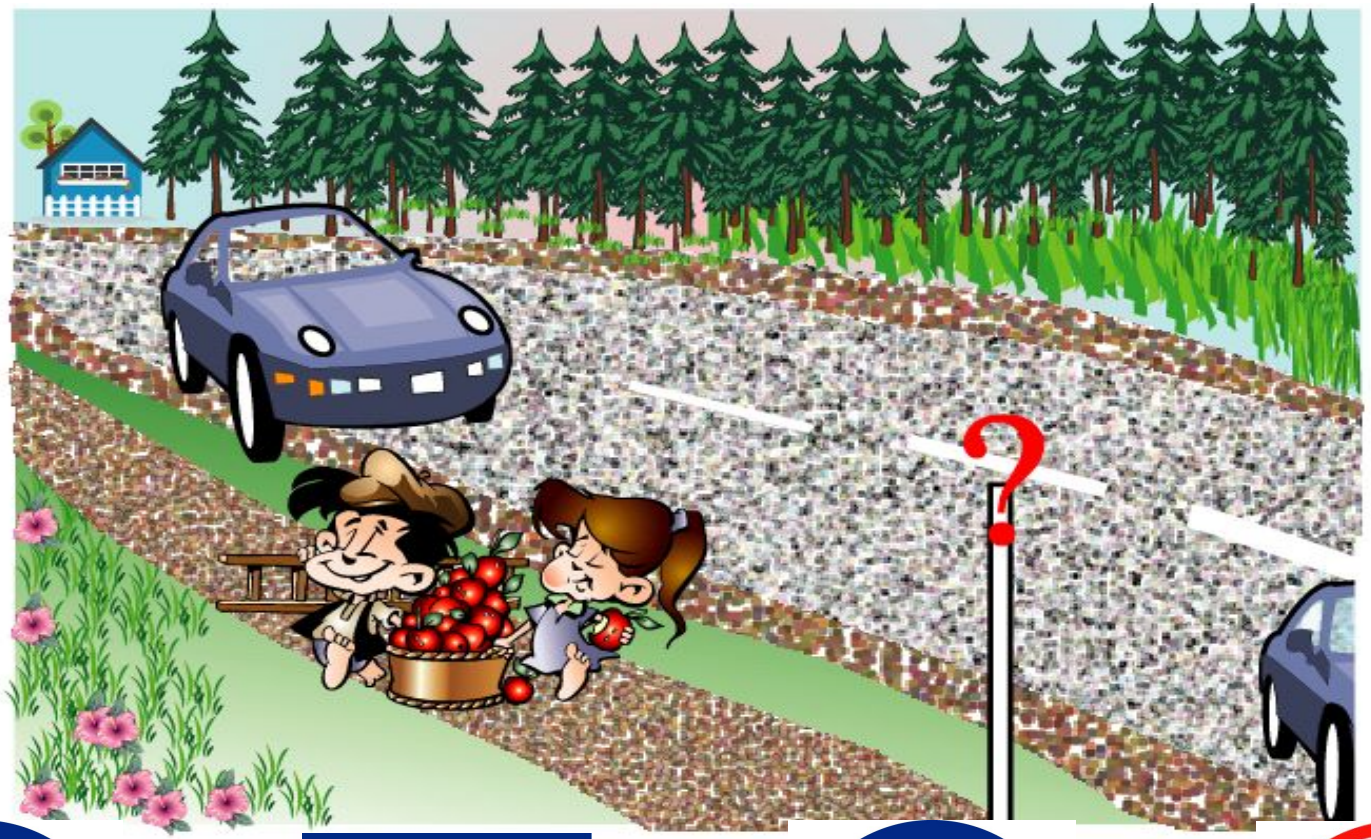

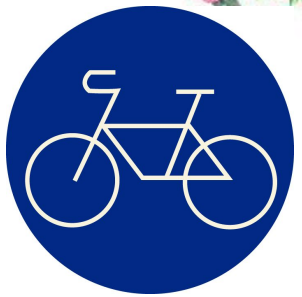

1

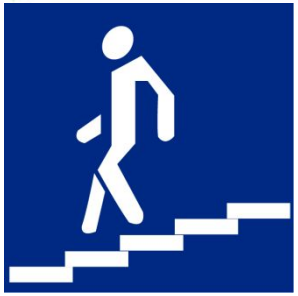

2

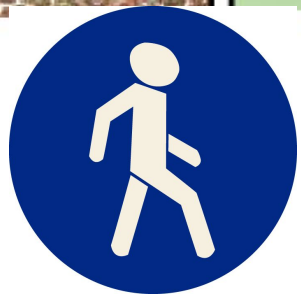

3

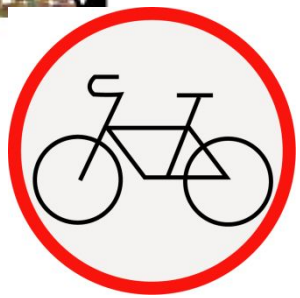

4