Урок - путешествие в космос

Математика
1 класс

Елисеева Екатерина Степановна
учитель начальных классов
МОУ СОШ №17
Г. Улан-Удэ республики Бурятия

Закрепление знаний таблицы сложения с переходом через десяток

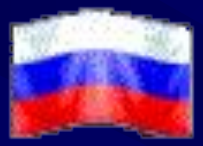

Россия – родина космонавтики

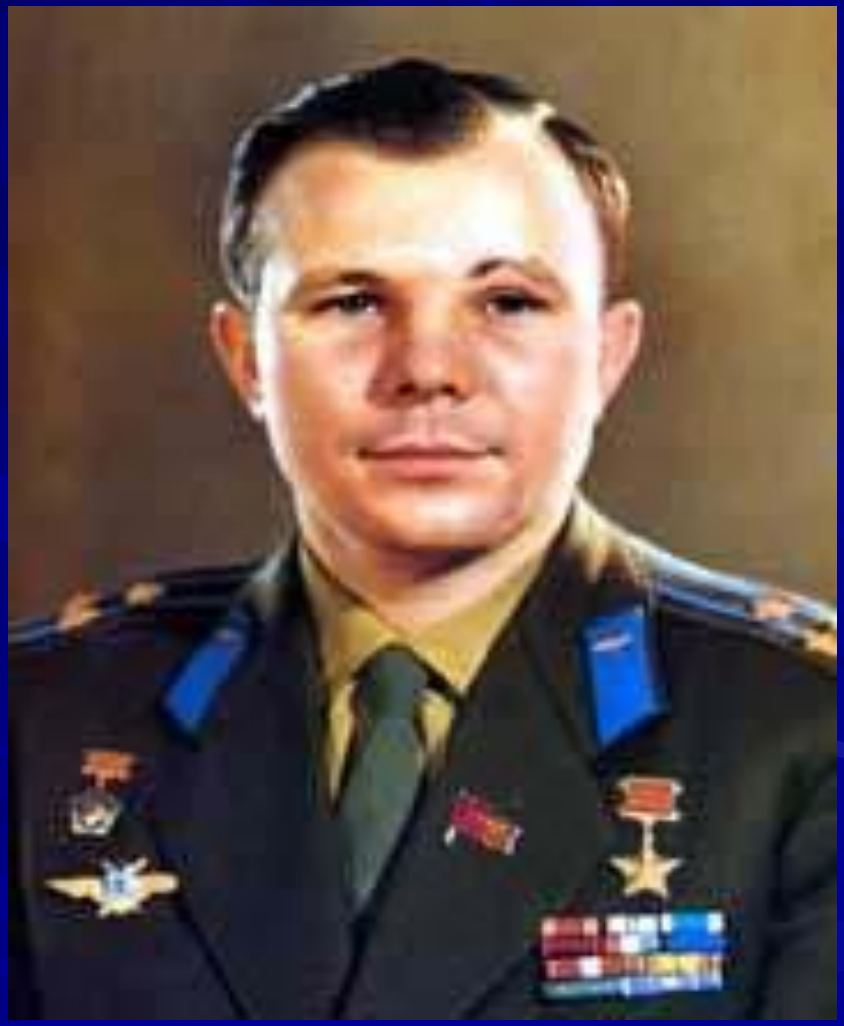

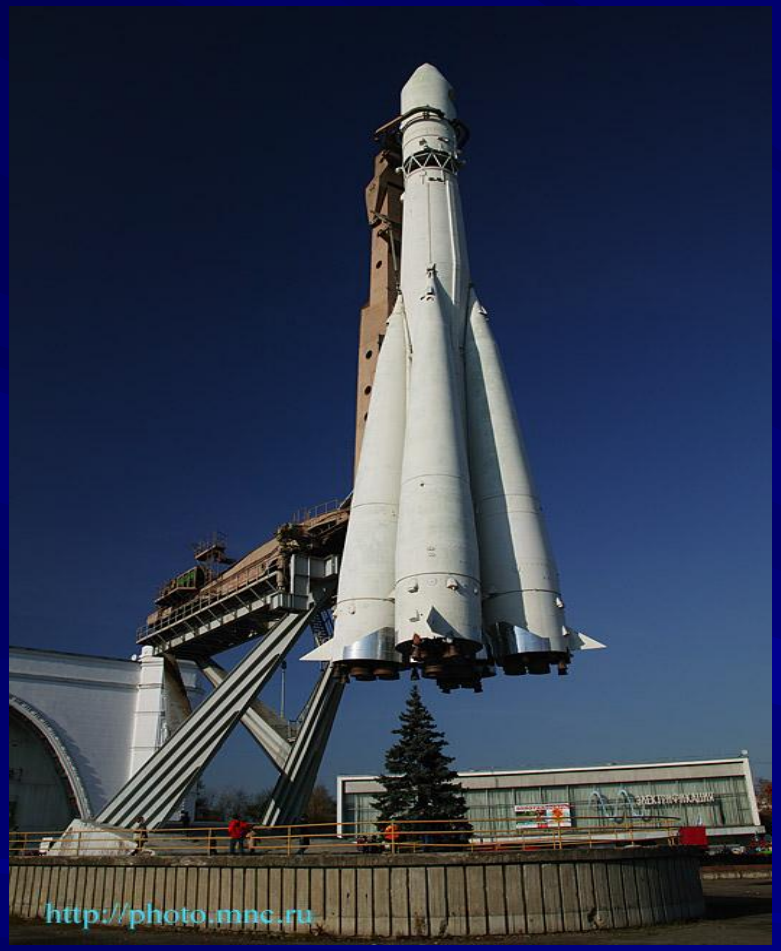

12 апреля 1961 года советский космонавт Юрий Алексеевич Гагарин первым в мире облетел земной шар на космическом корабле «Восток» за 108 минут.

5

4

3

2

1

ПУСК!

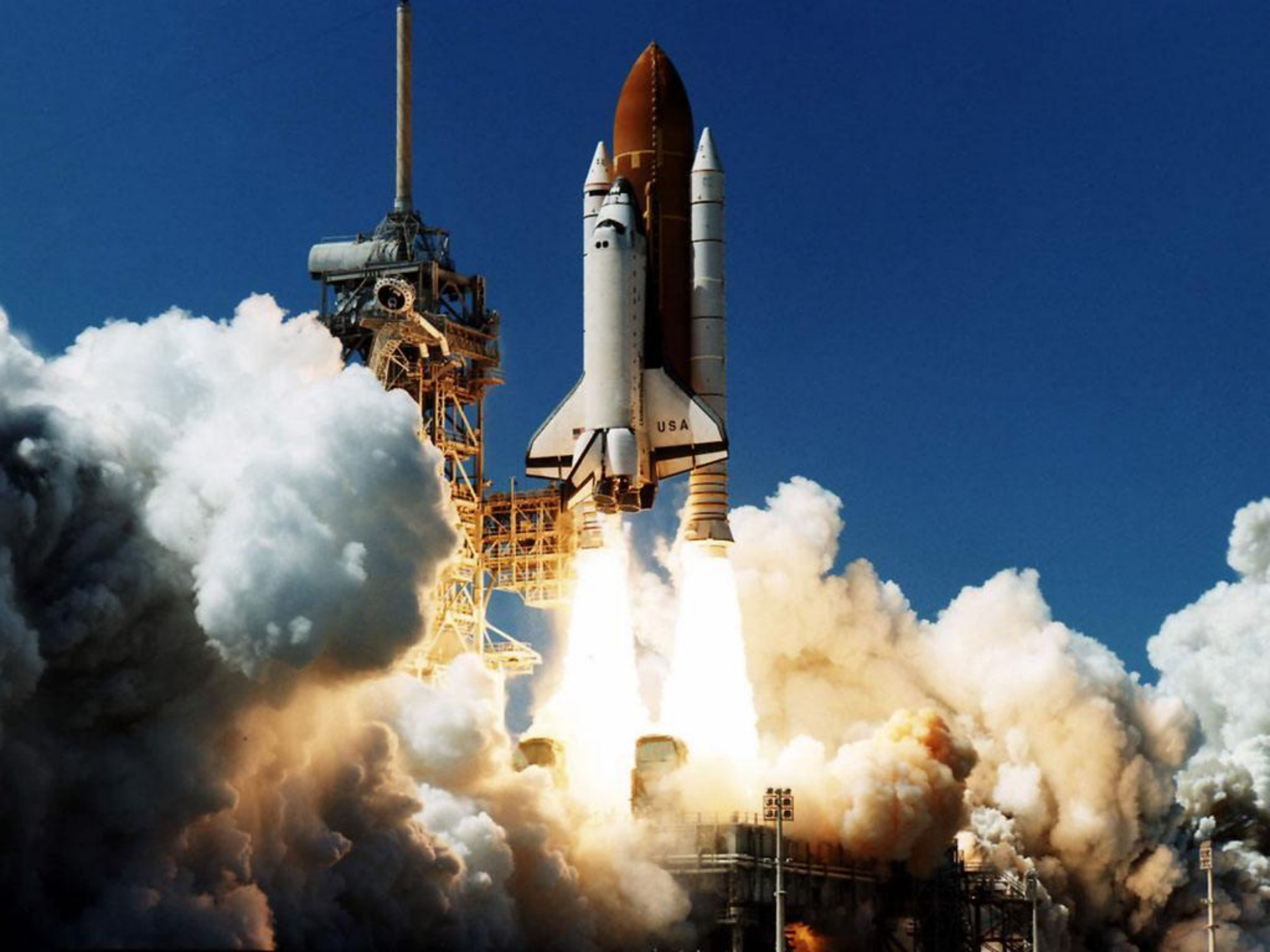
USA

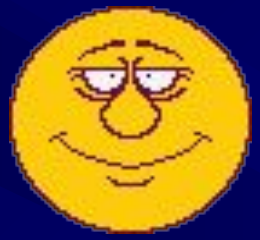

Меркурий

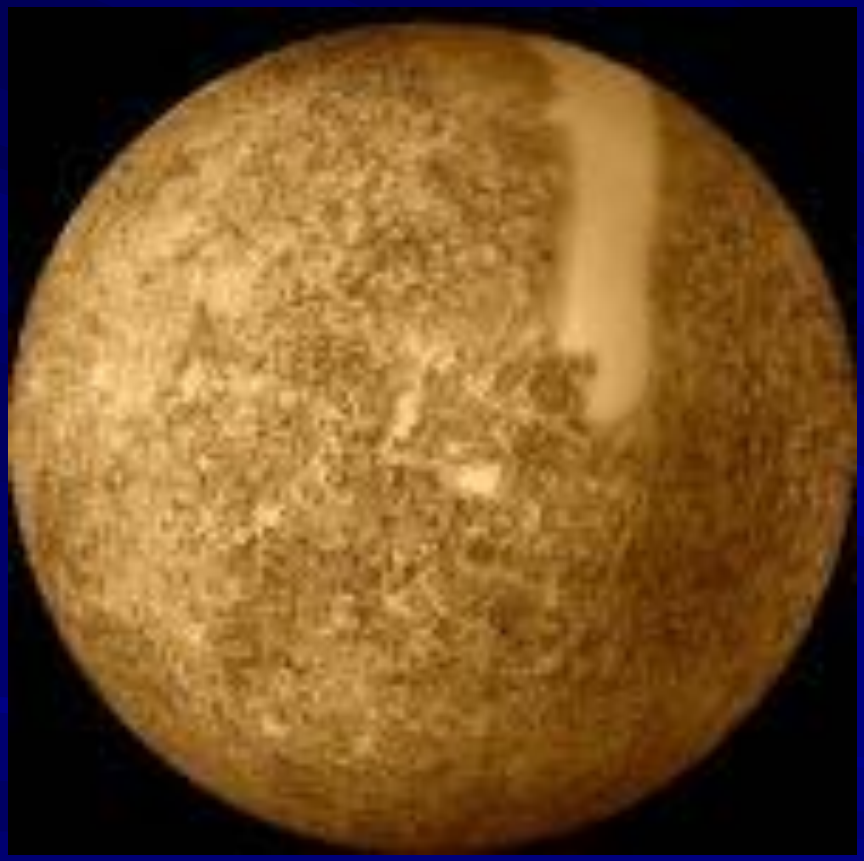

Минутка чистописания

1. Назови число, которое обозначает дату первого полёта человека в космос

12

2.

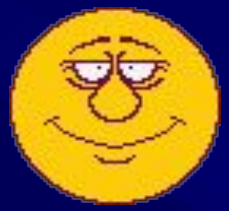

Напиши это число

Венера

Состав числа 12

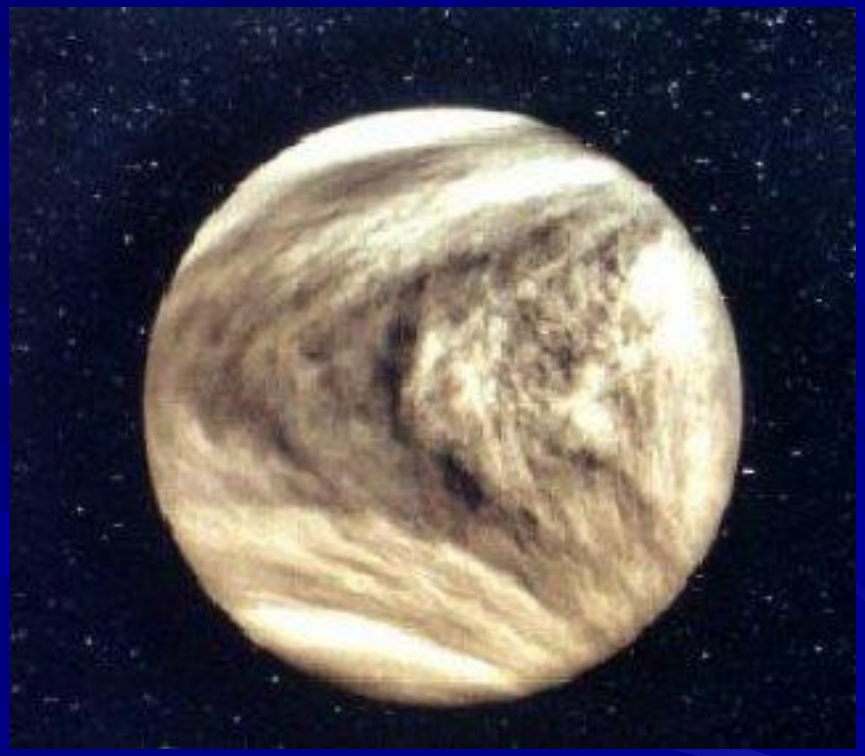

Представь число в виде суммы однозначных слагаемых

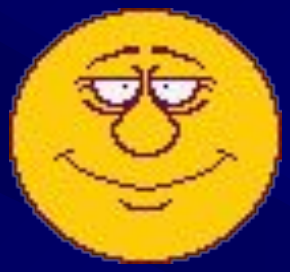

Марс

Самостоятельная работа

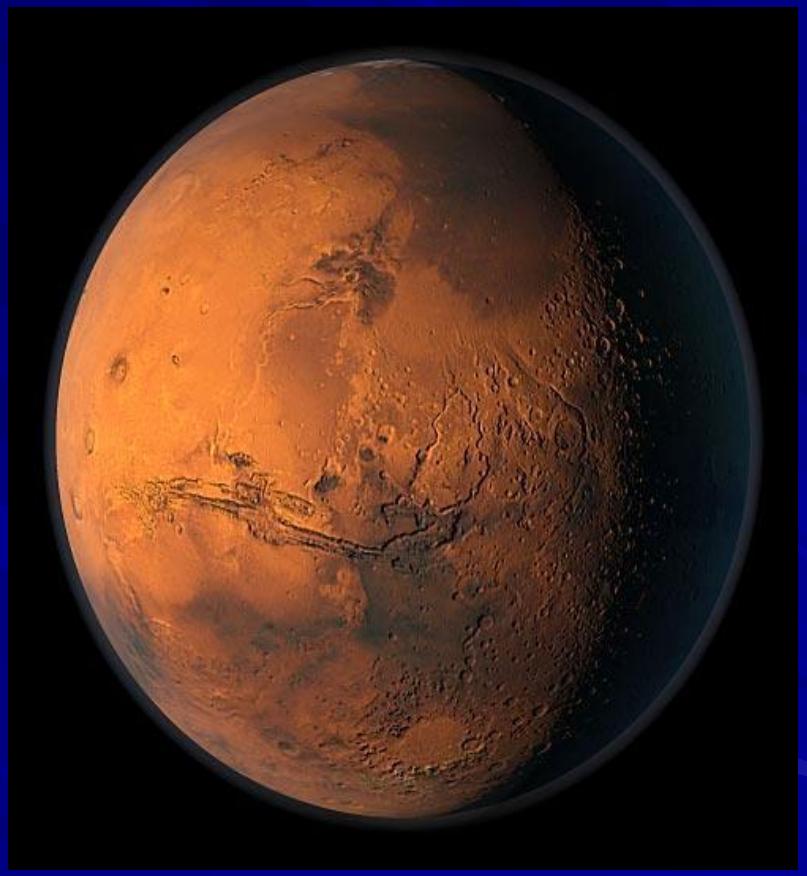

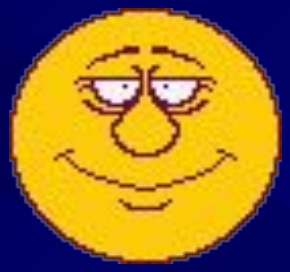

Реши примеры с окошечками

1 вариант	2 вариант
9+ ☐ =11	7+ ☐ =11
☐ +8=12	☐ +9=12

Марс

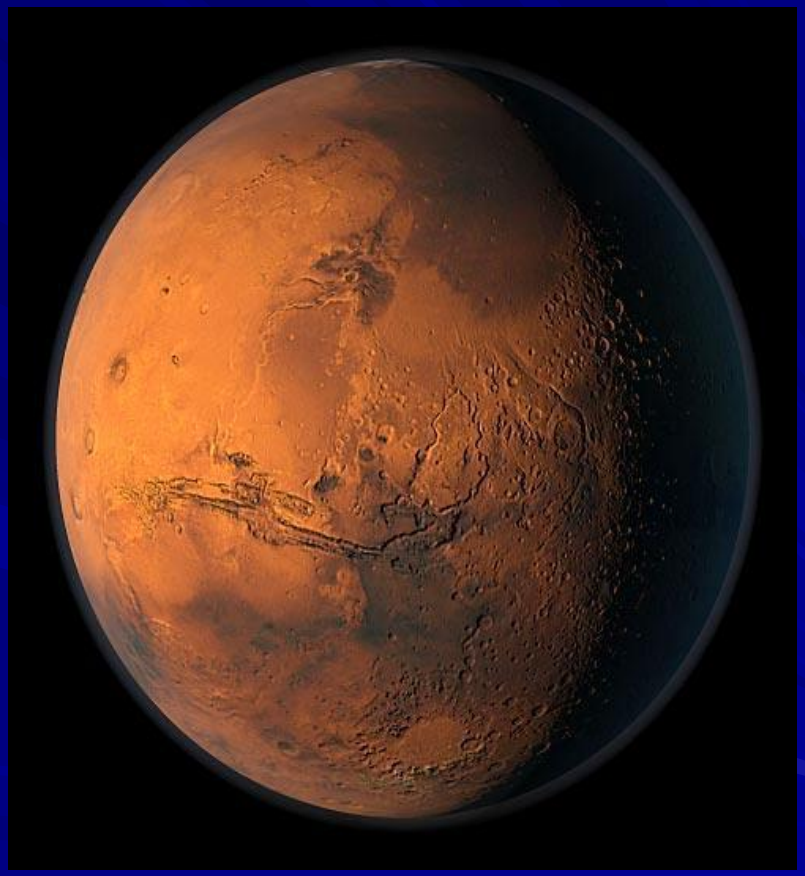

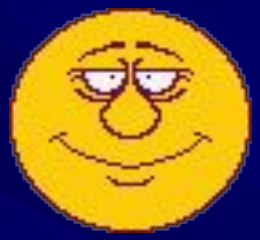

Проверь себя

1 вариант
9+2=11

4+8=12

2 вариант
7+4=11

3+9=12

Юпитер

Устное решение задач

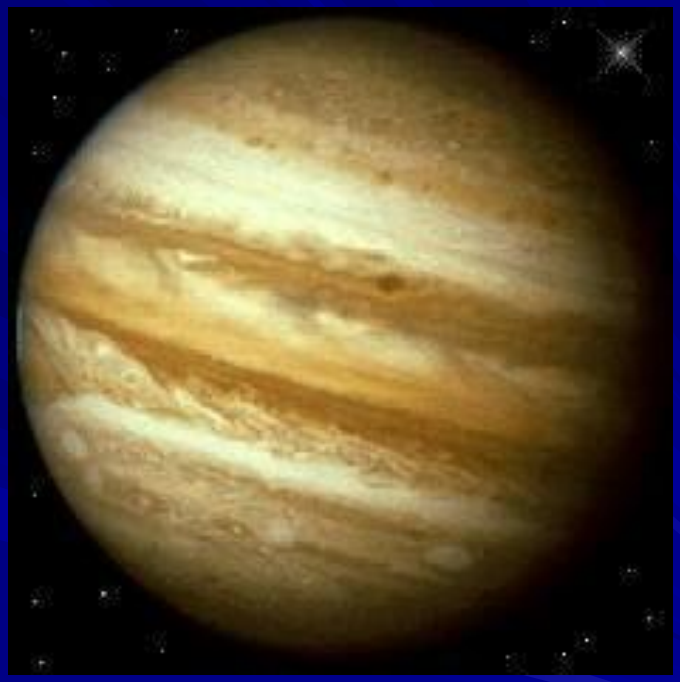

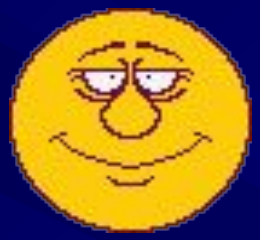

По краткой записи
составь и реши задачу

Коля - 9 звёзд
Слава - ? на 4 звезды больше.

Юпитер

Устное решение задач

По краткой записи
составь и реши задачу

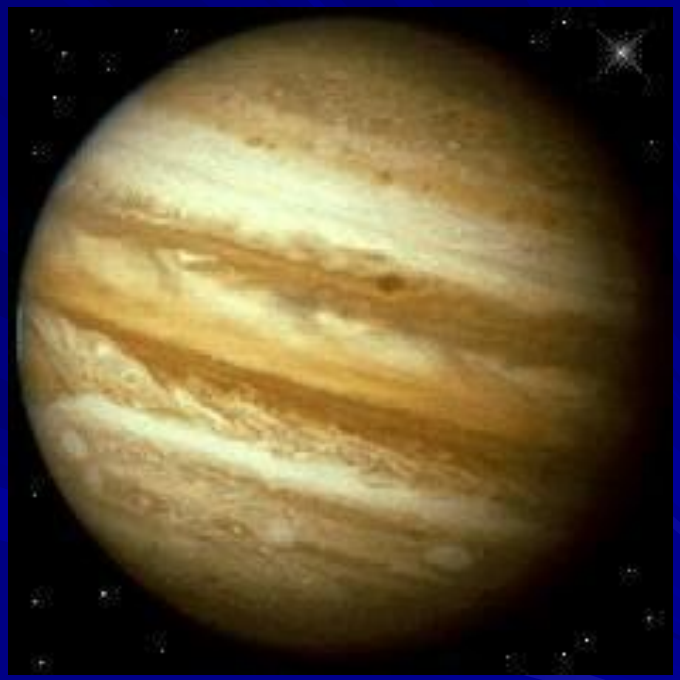

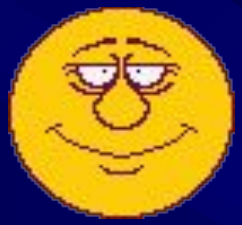

Коля - 9 звёзд
Слава - ? на 4 звезды меньше

Сатурн

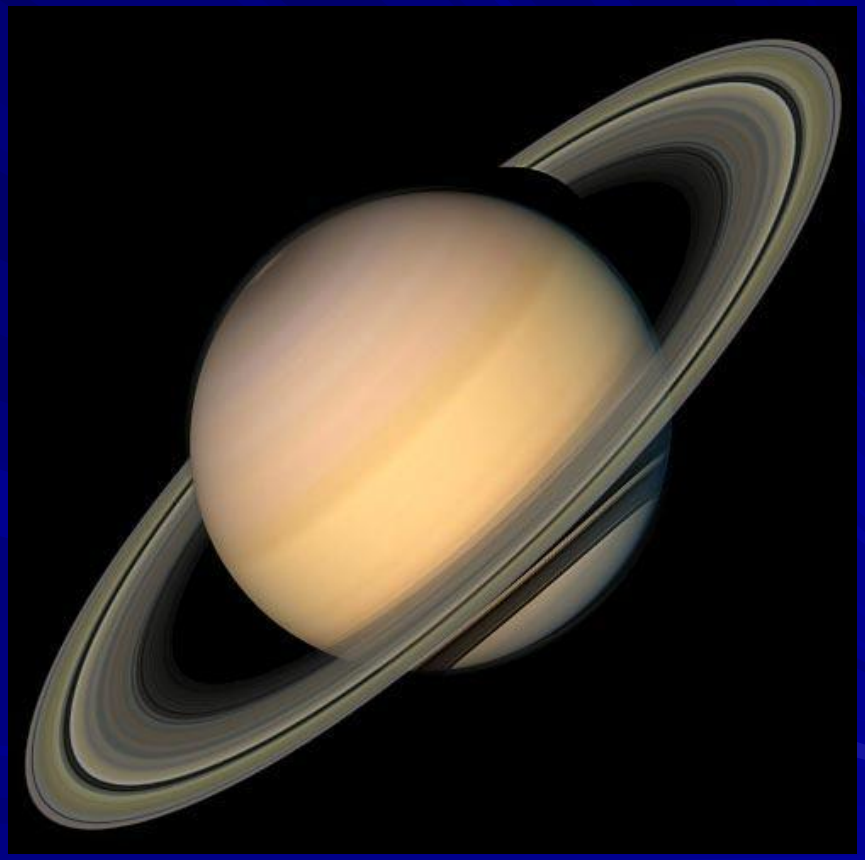

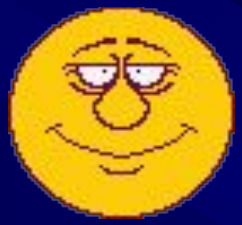

Письменное решение задачи

В конкурсе рисунков приняло участие 7 девочек, а мальчиков на 2 больше. Сколько мальчиков приняло участие в конкурсе?

Сатурн

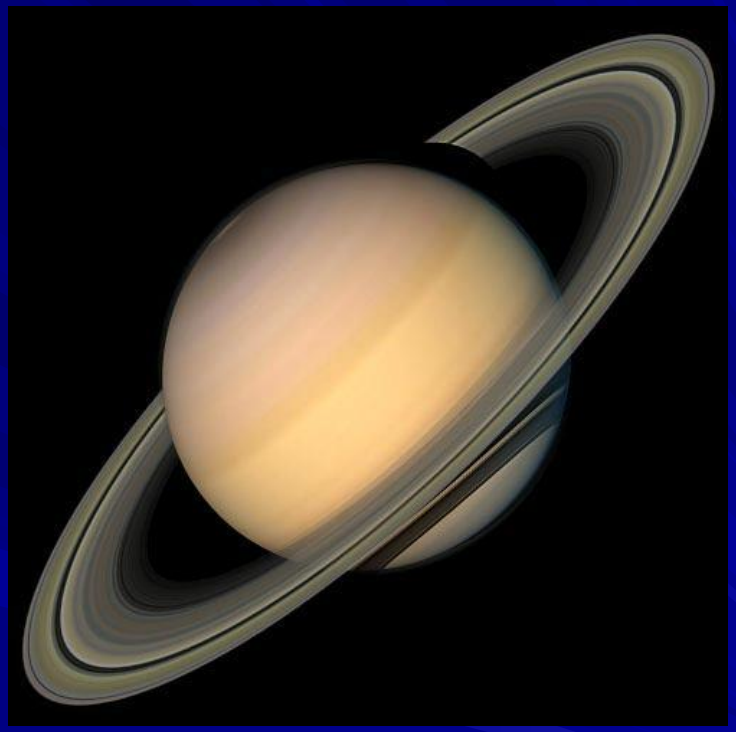

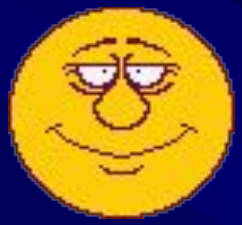

Проверь решение задачи

7+2=9 (м.)

Ответ: 9 мальчиков приняло участие в конкурсе.

Сатурн

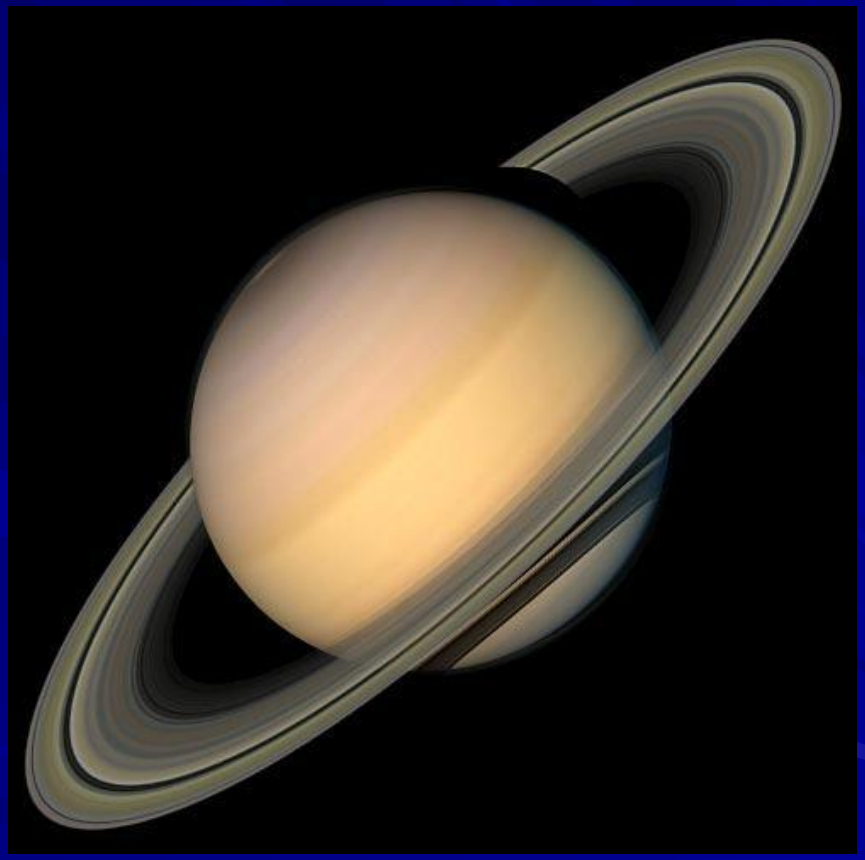

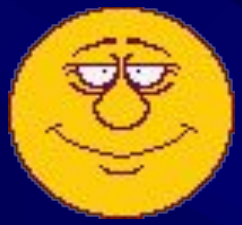

Письменное решение задачи

В конкурсе рисунков приняло участие 7 девочек, а мальчиков на 2 больше. Сколько всего детей приняло участие в конкурсе?

Сатурн

Проверь решение задачи

1) 7+2=9 (м.)
2) 9+7=16 (д.)
Ответ: 16 детей приняло участие в конкурсе.

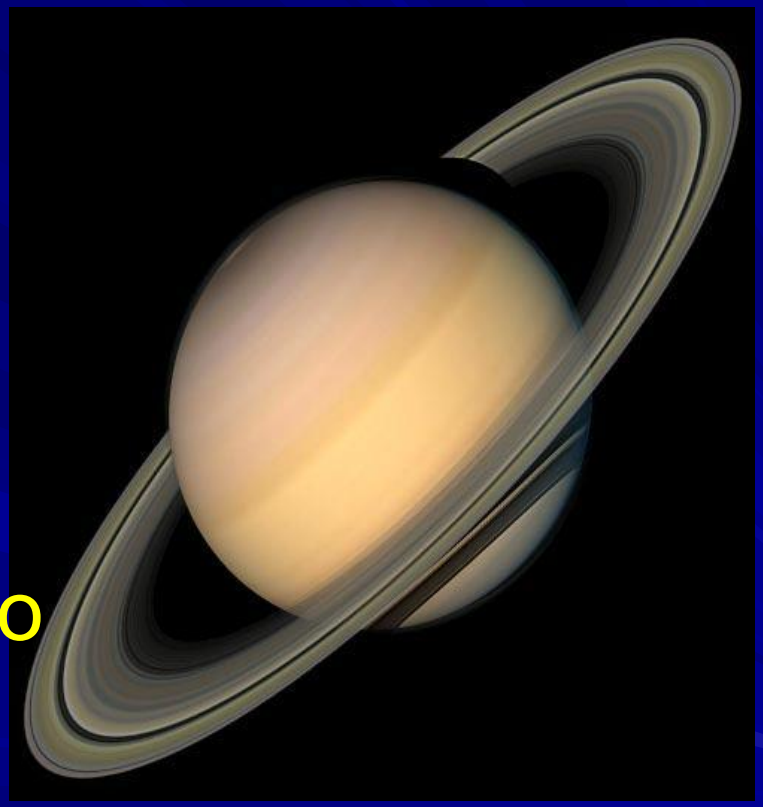

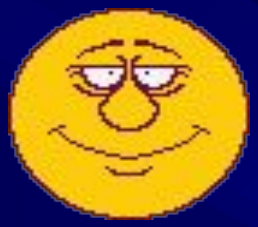

Уран

Физминутка

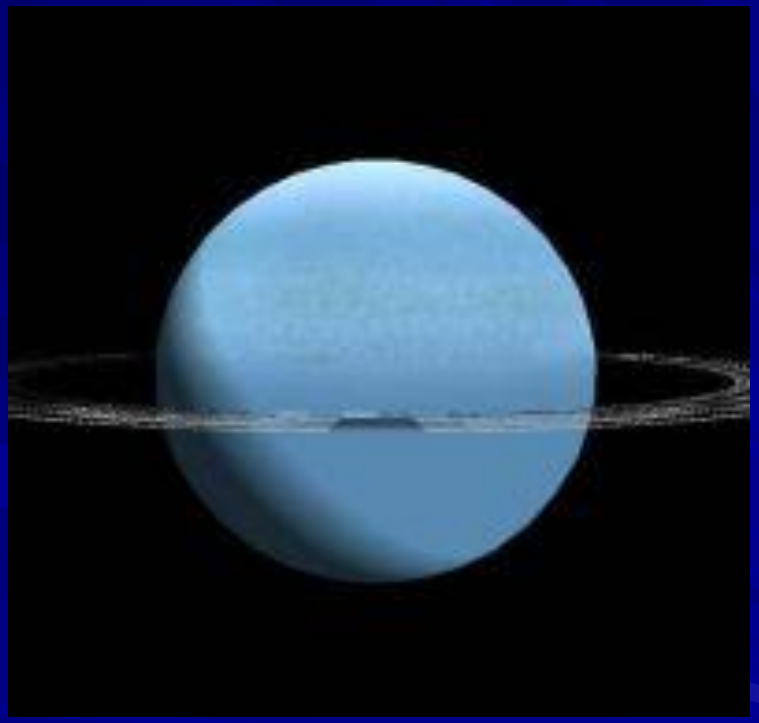

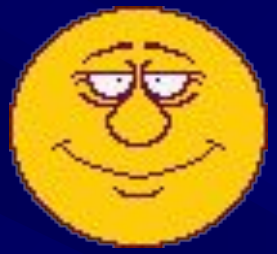

Нептун

Задача на смекалку

1.

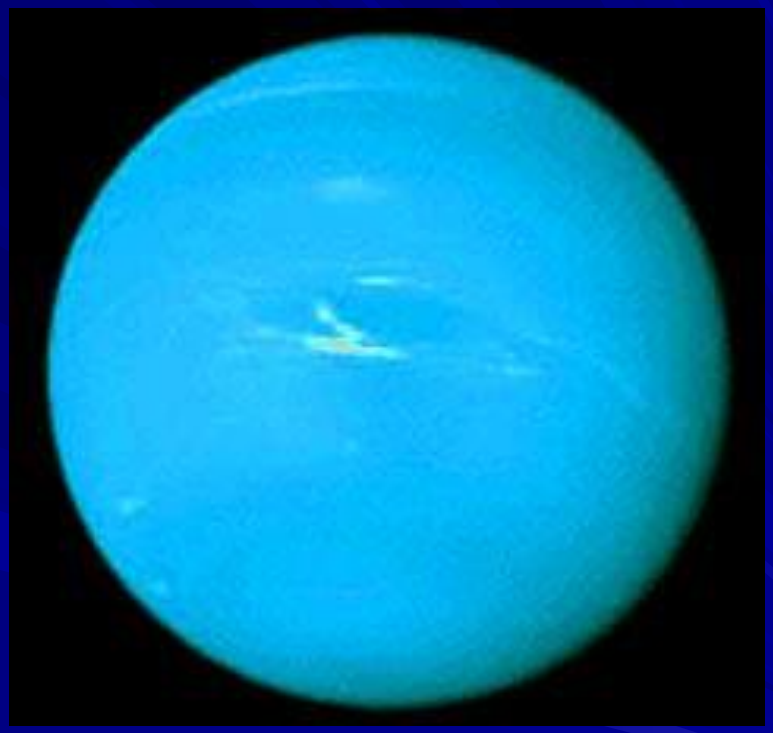

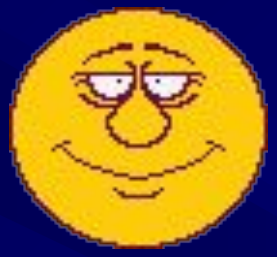

Реши ребусы

по2л

с3ж

7я

о5

Нептун

Задача на смекалку

1.

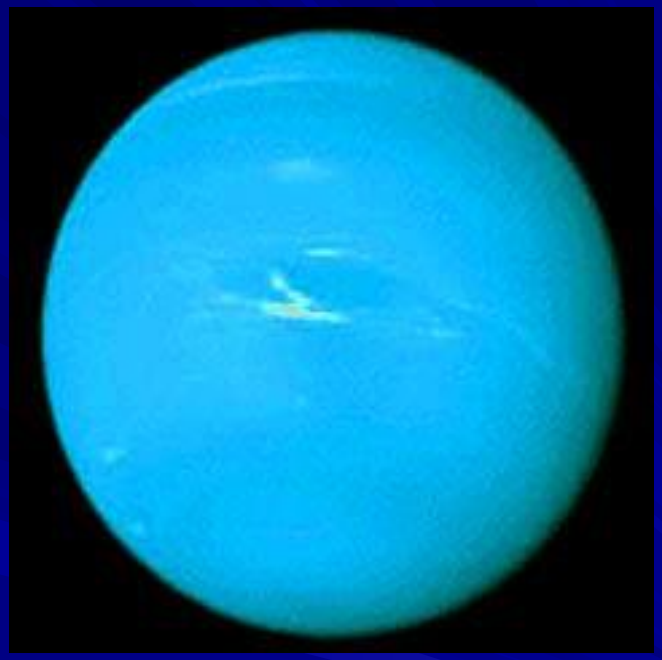

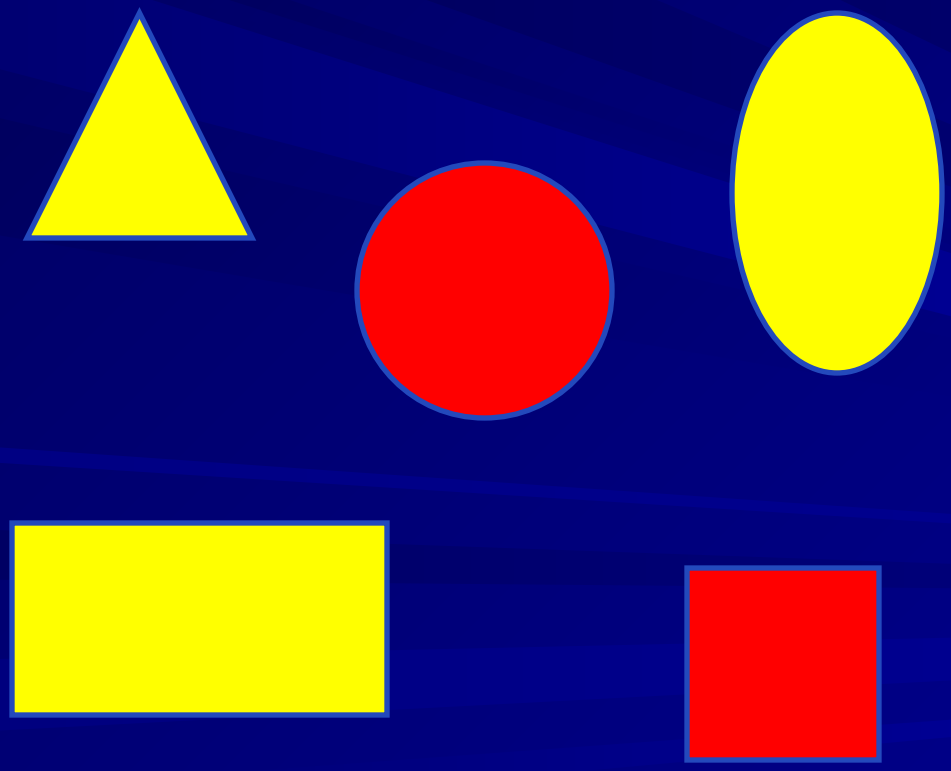

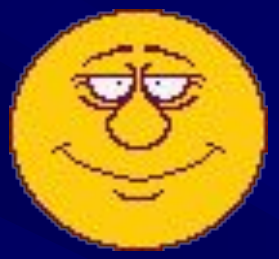

Разбей фигуры на две группы

Нептун

ПО ЦВЕТУ

1. 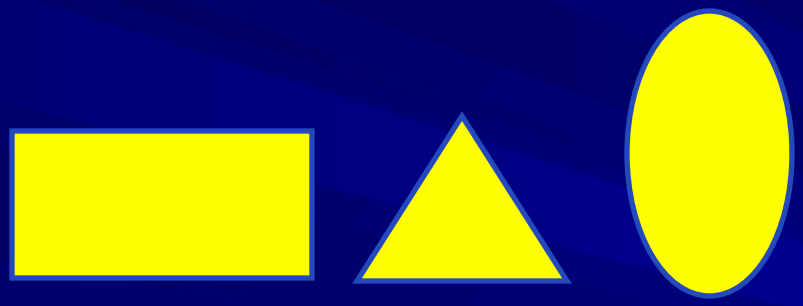

2. 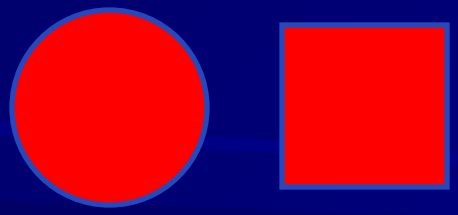

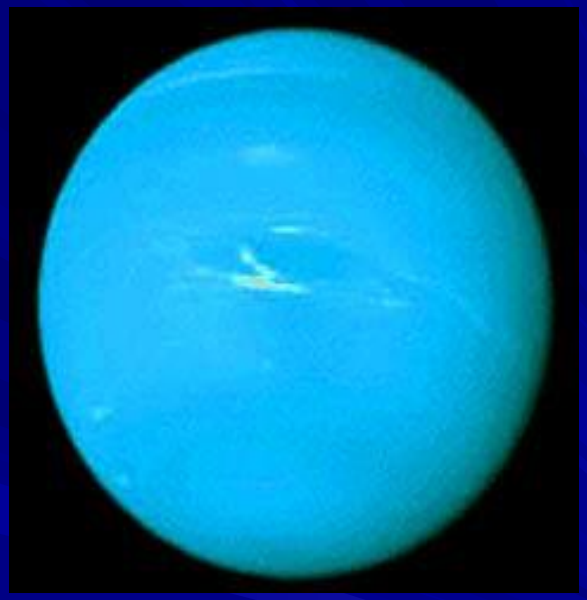

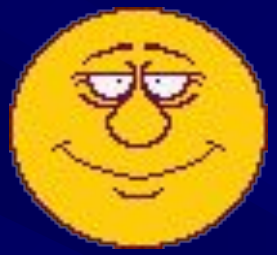

Нептун

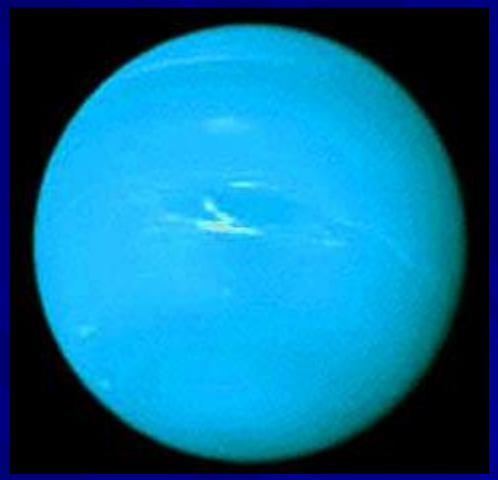

ПО НАЛИЧИЮ УГЛОВ

1. 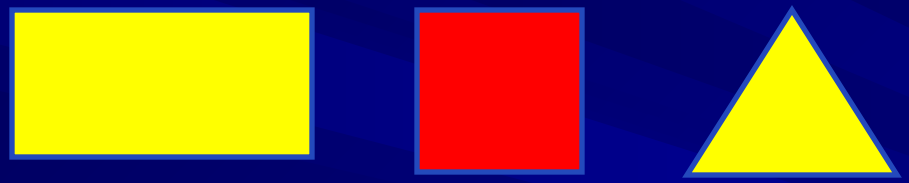

2. 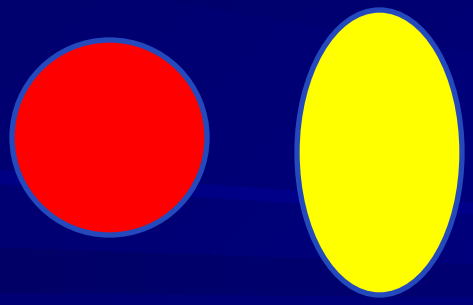

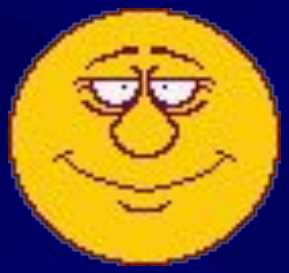

Плутон

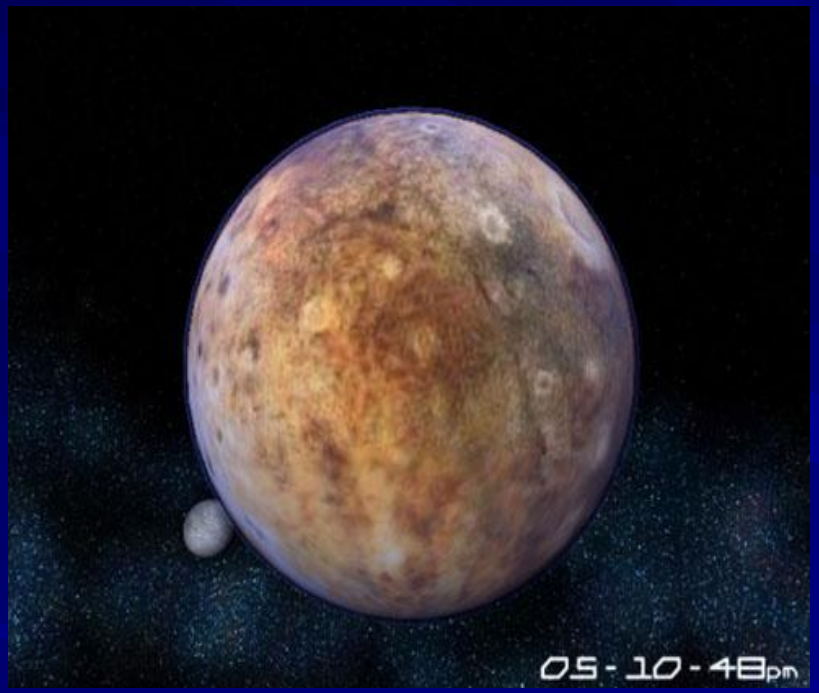

Проверочная работа

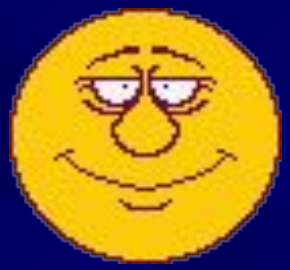

Выполни задание по выбору

Земля

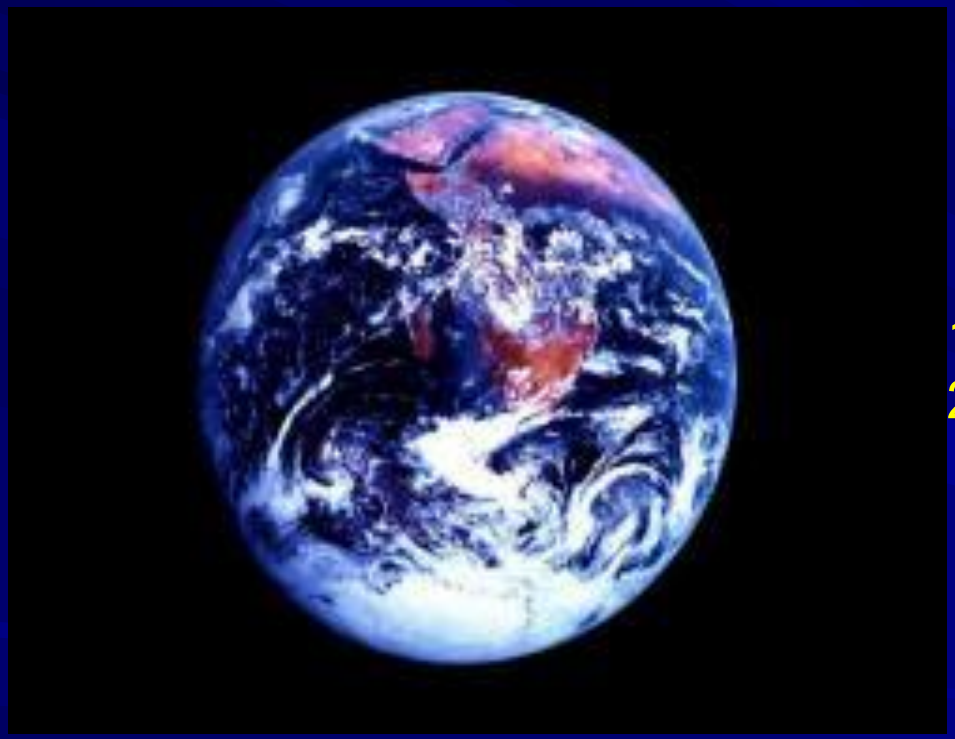

Итог урока

1. Что вам понравилось на уроке?
2. Для чего мы изучили таблицу сложения однозначных чисел с переходом через десяток?

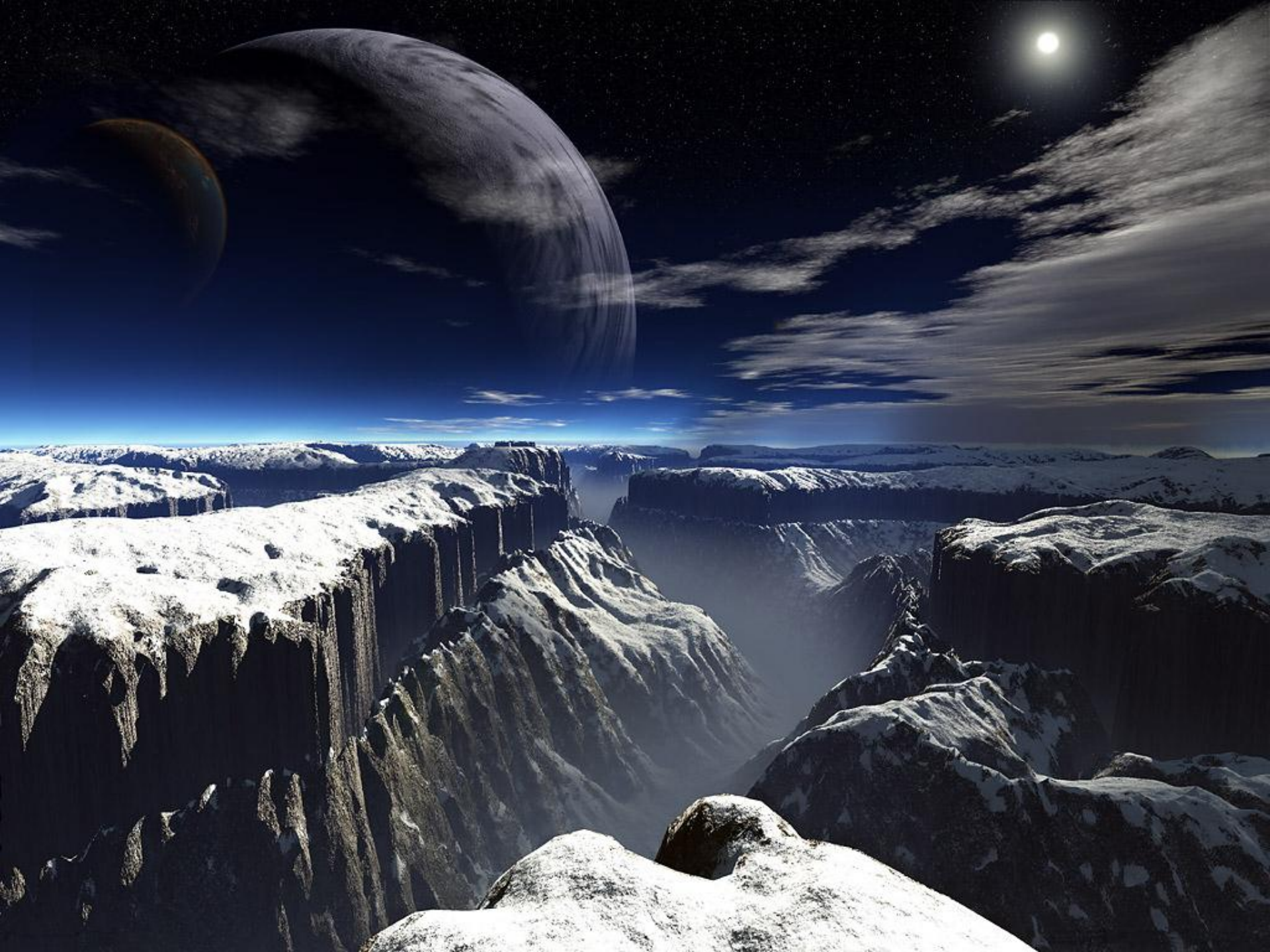

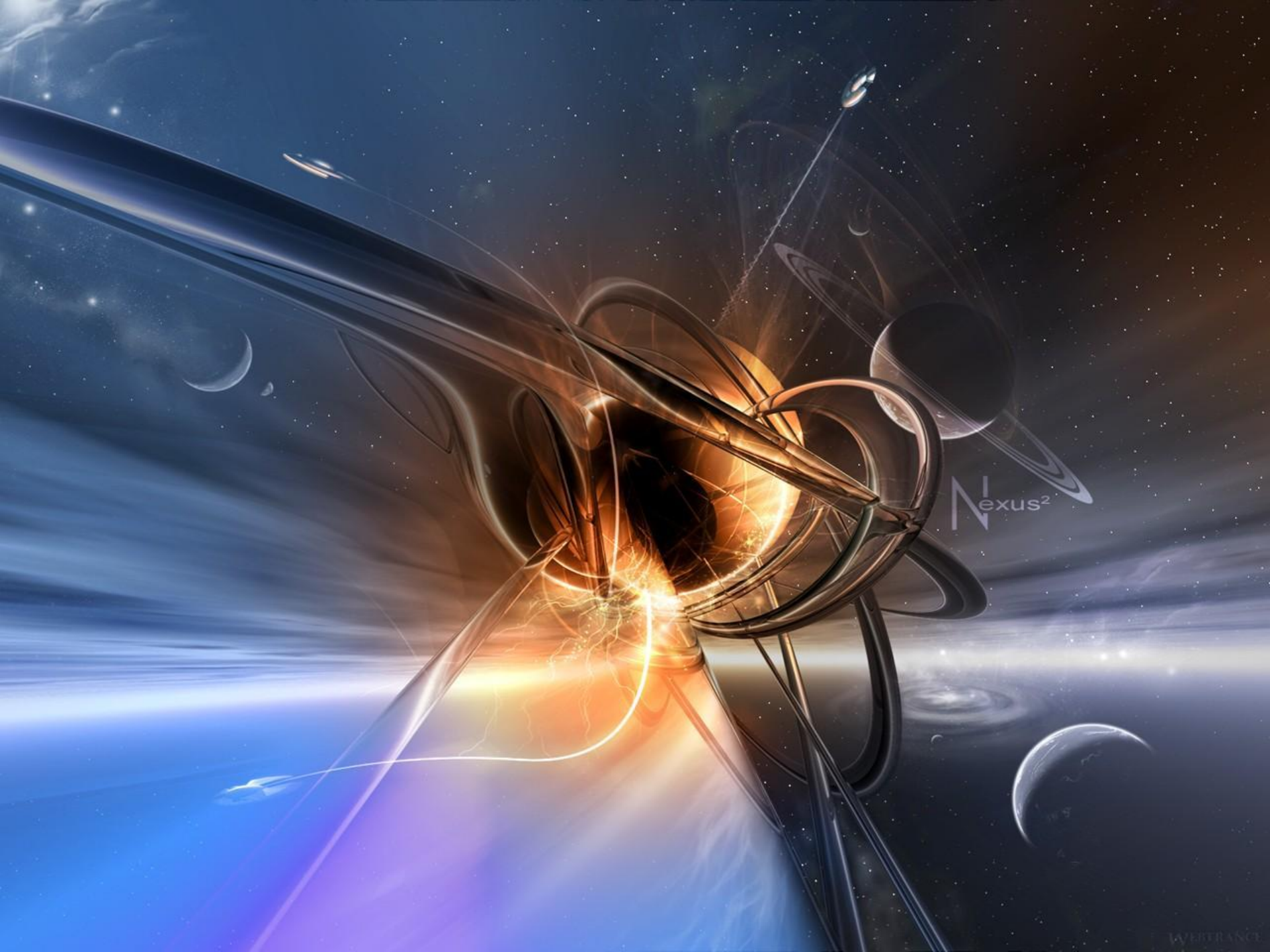
Nexus²

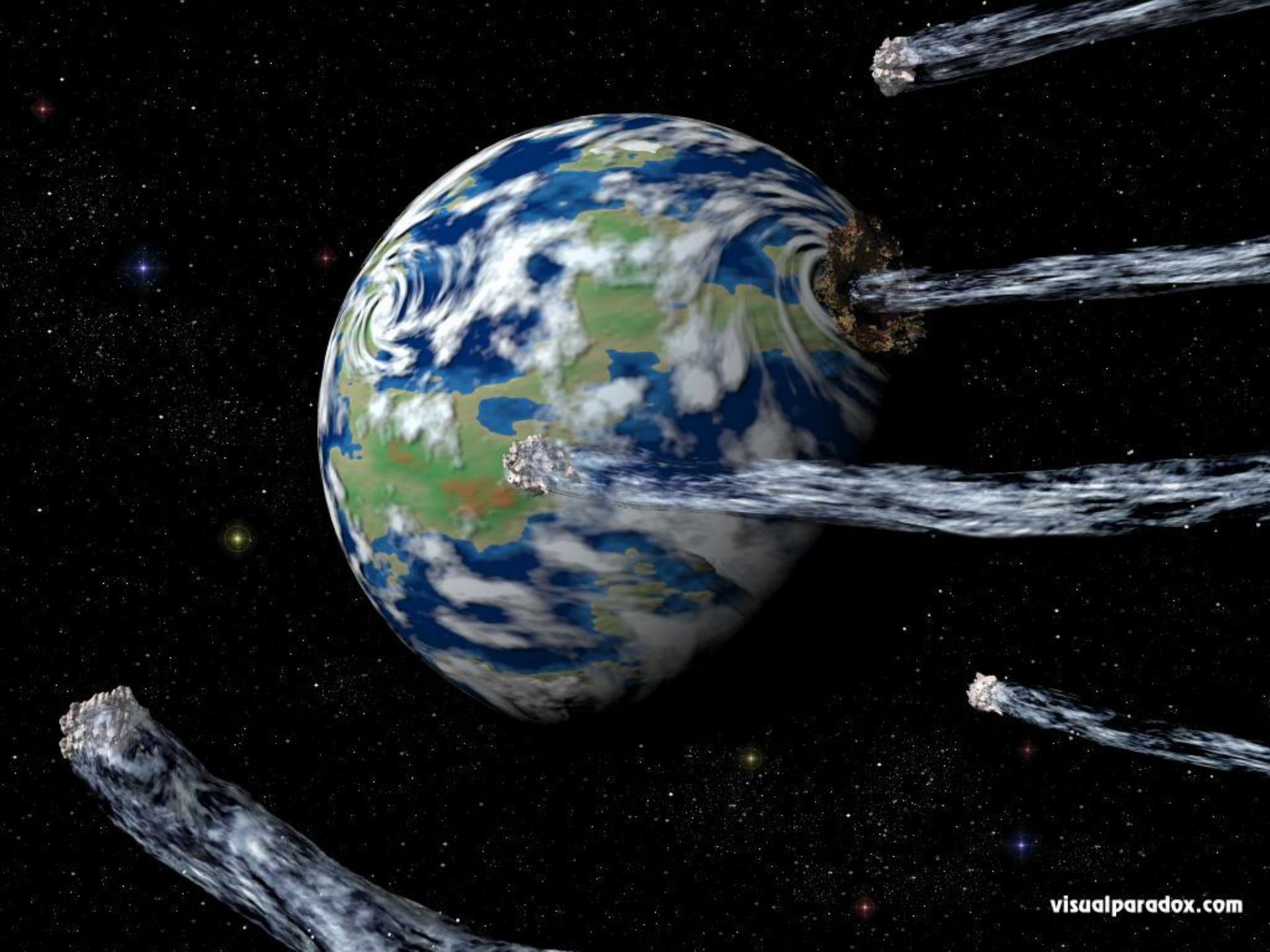
visualparadox.com

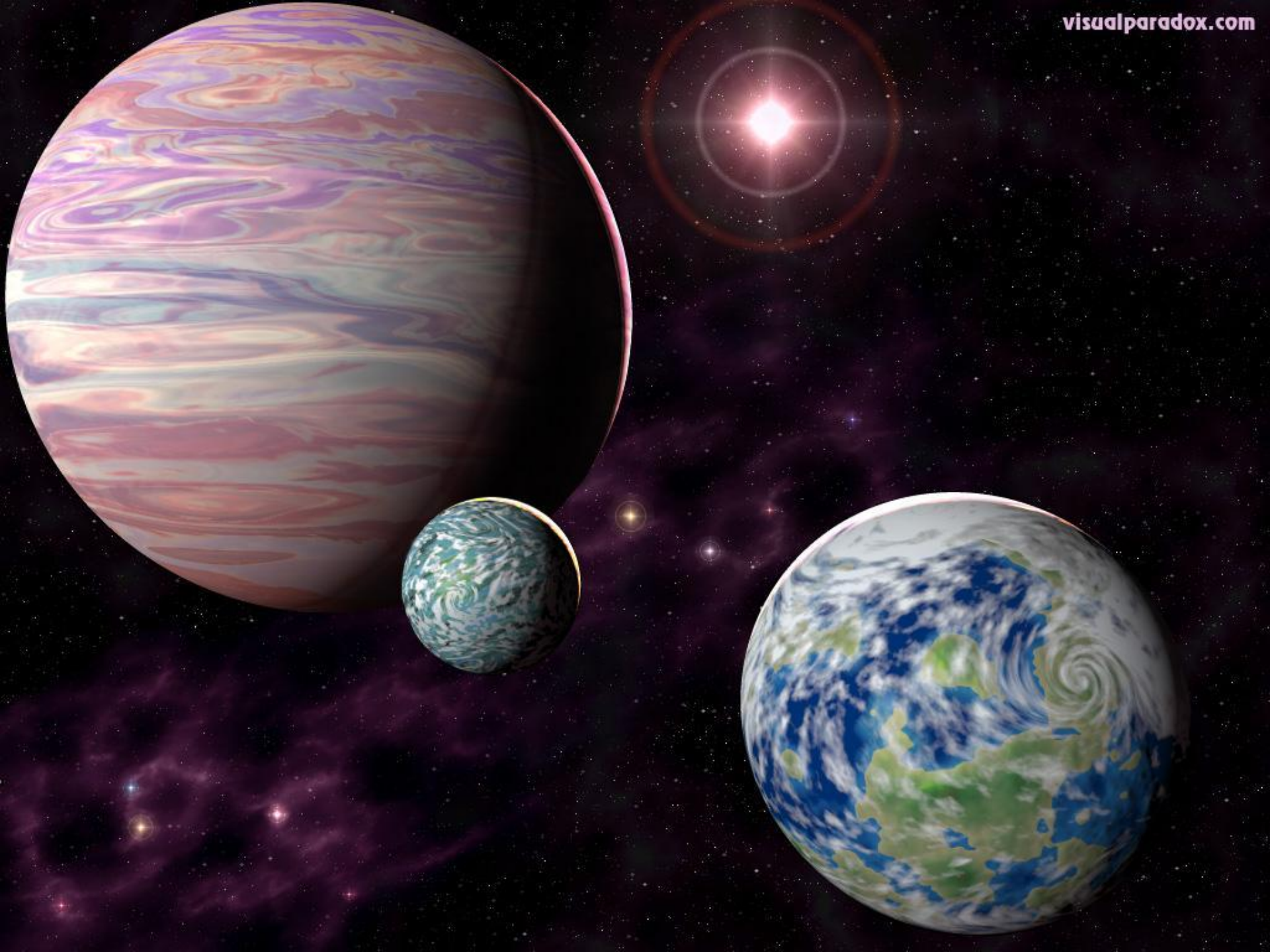
visualparadox.com

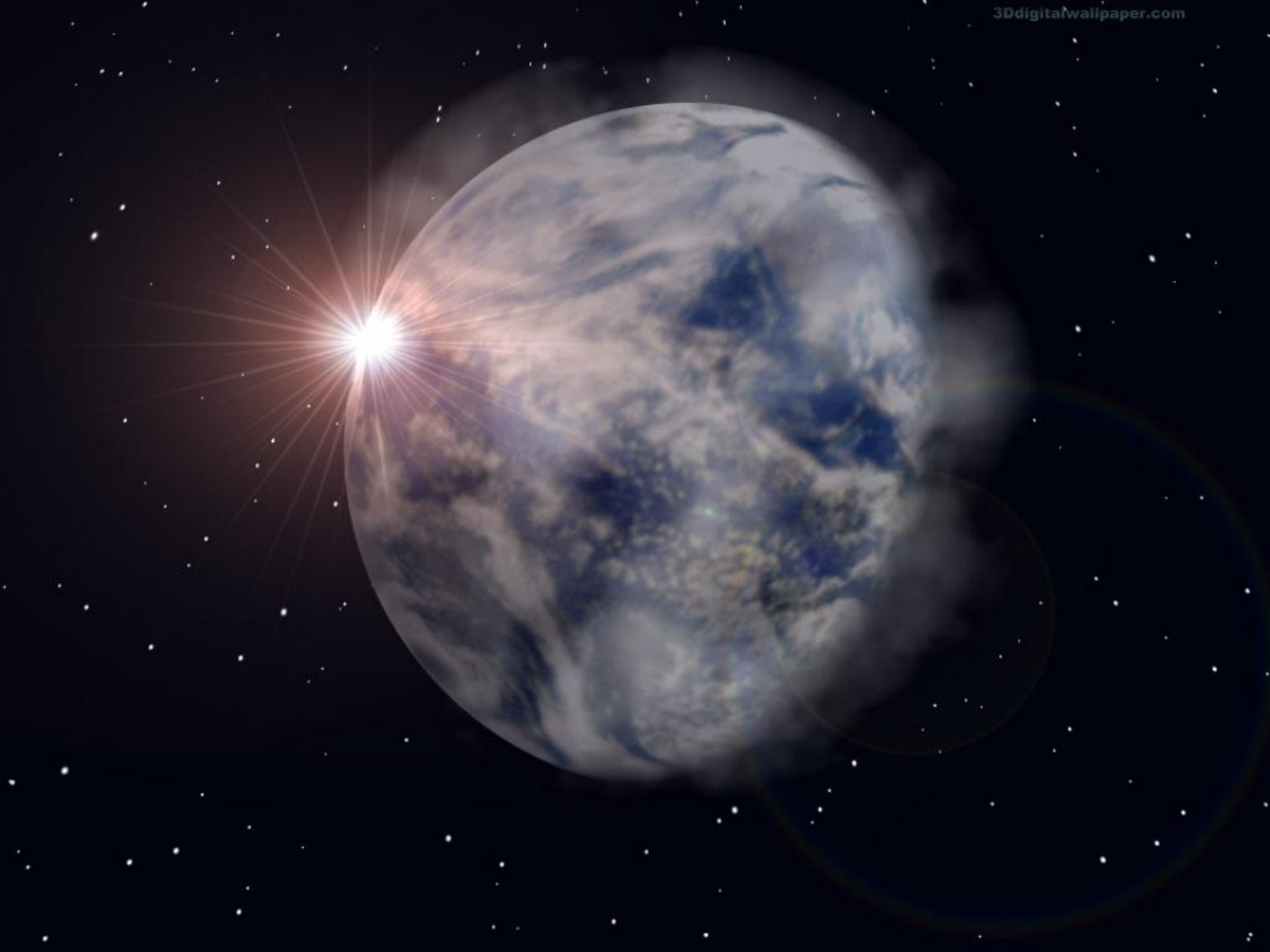
3Ddigitalwallpaper.com

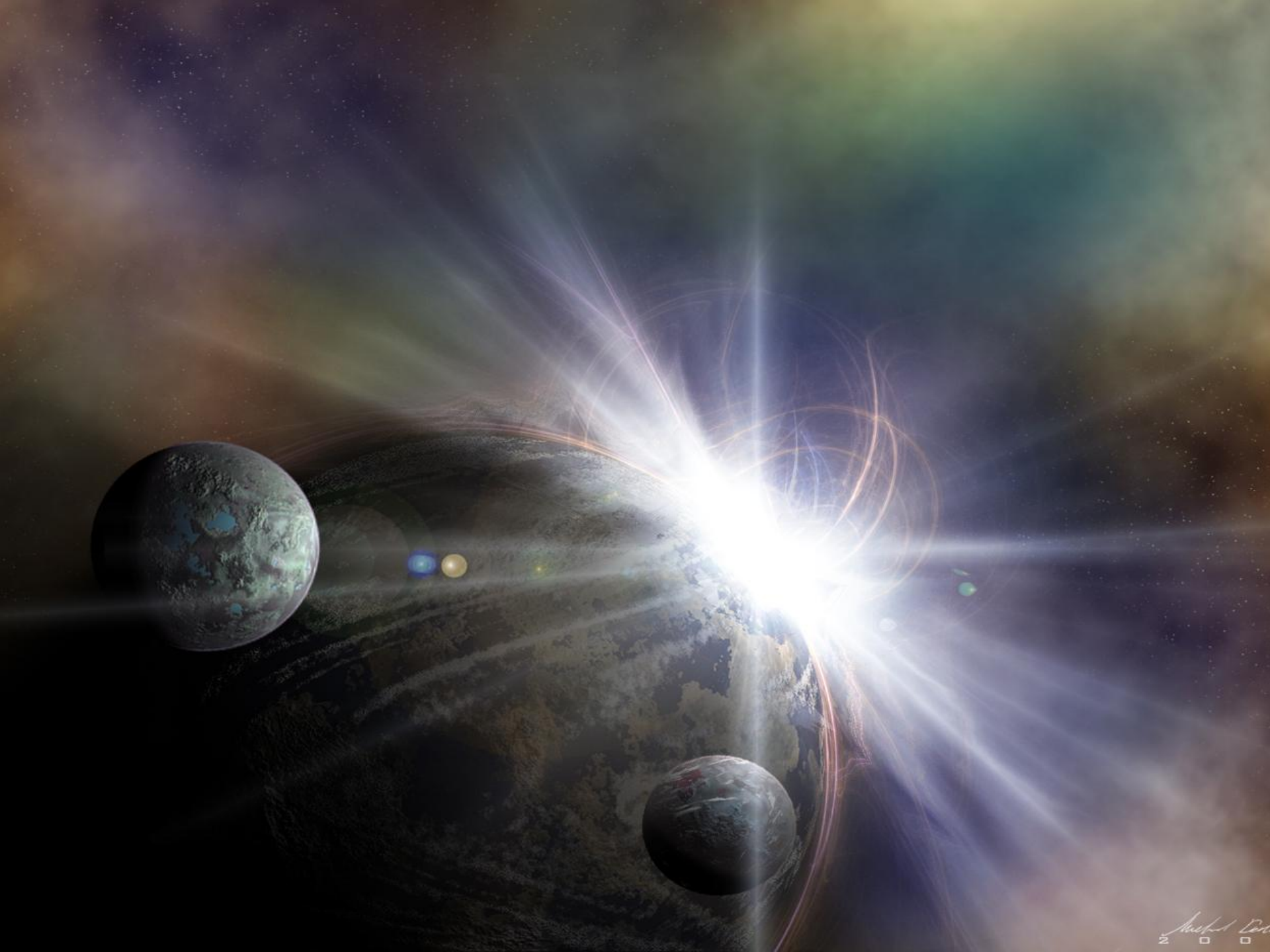

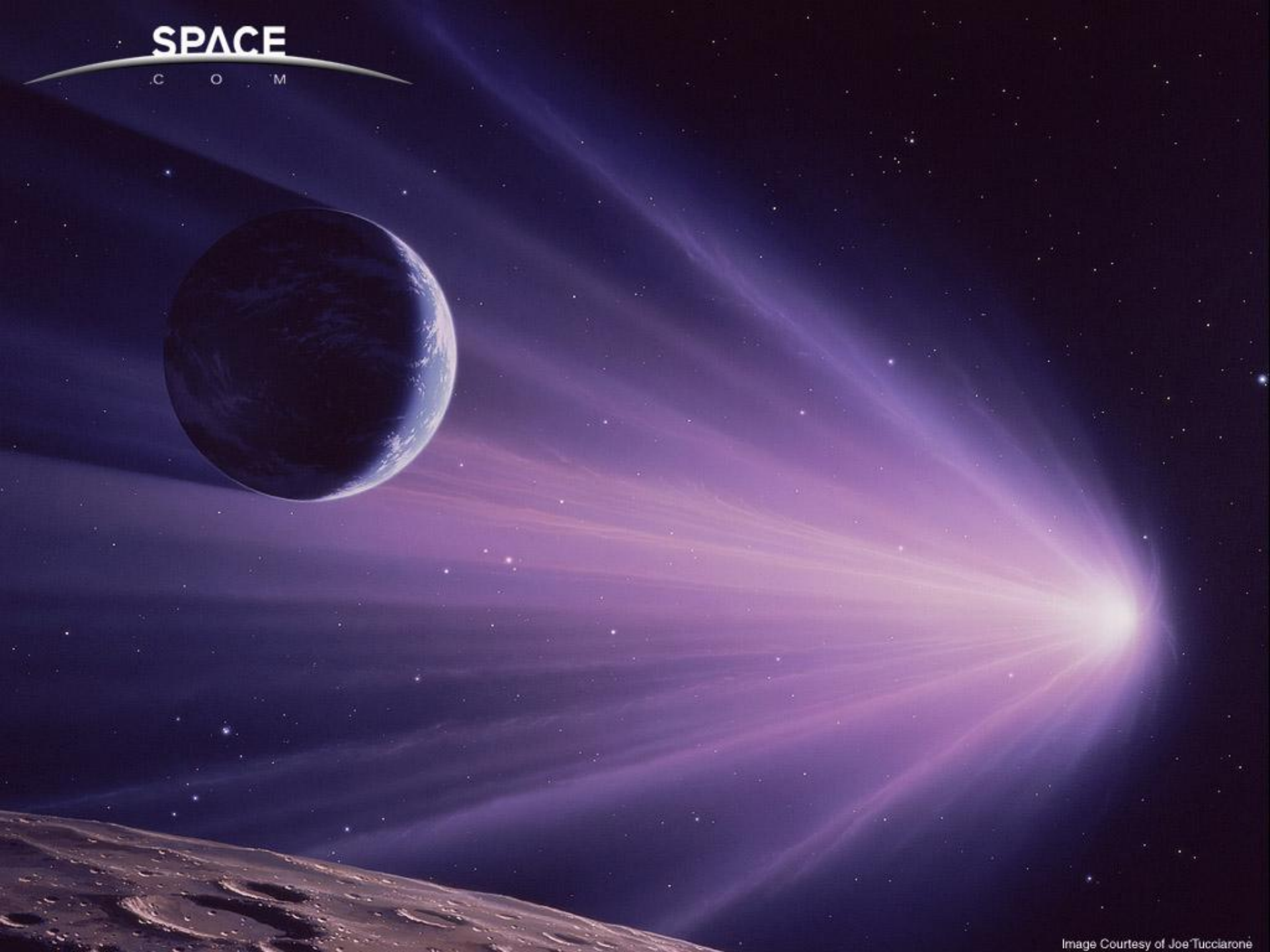

Image Courtesy of Joe Tucciarone

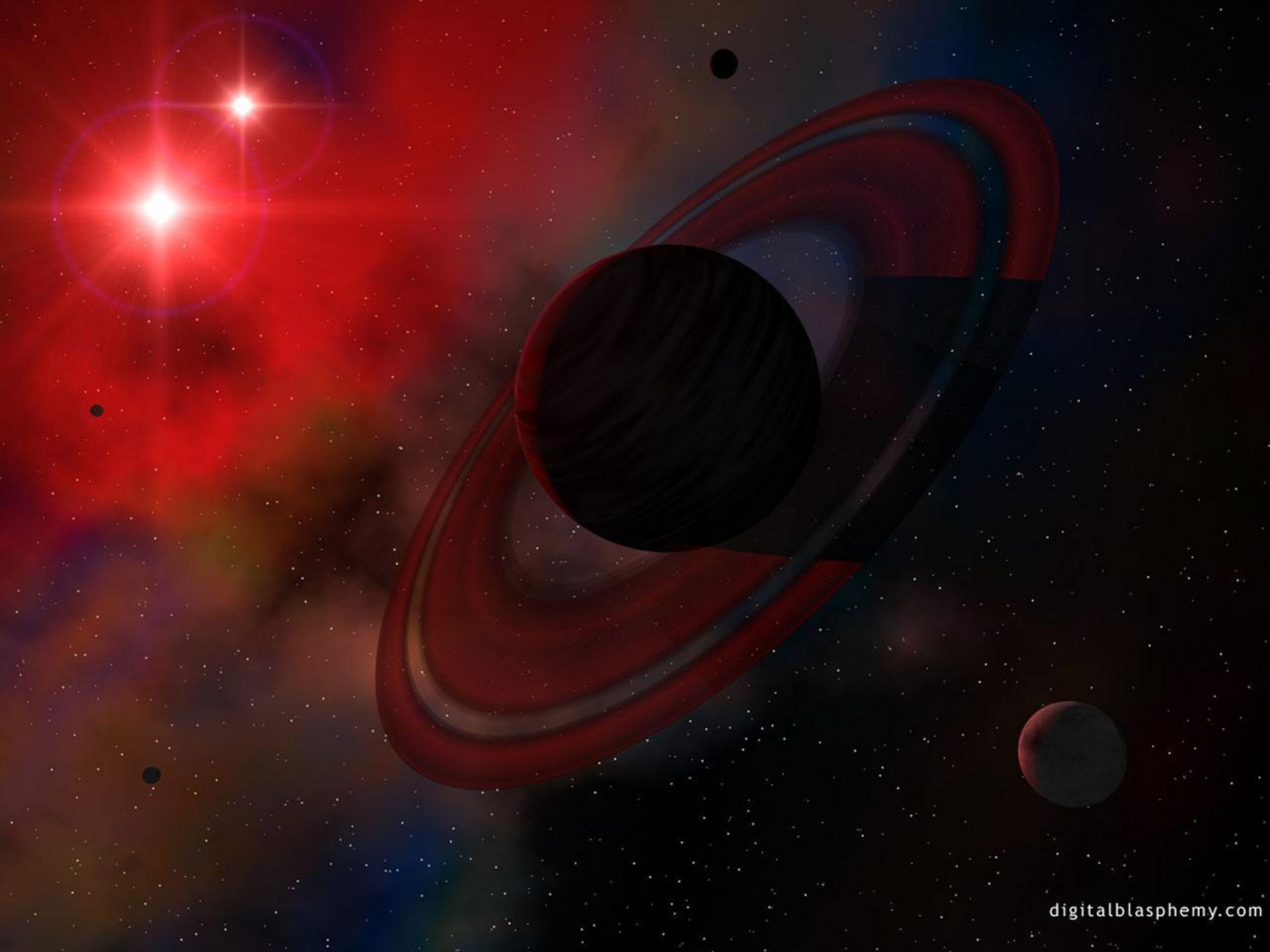
digitalblasphemy.com

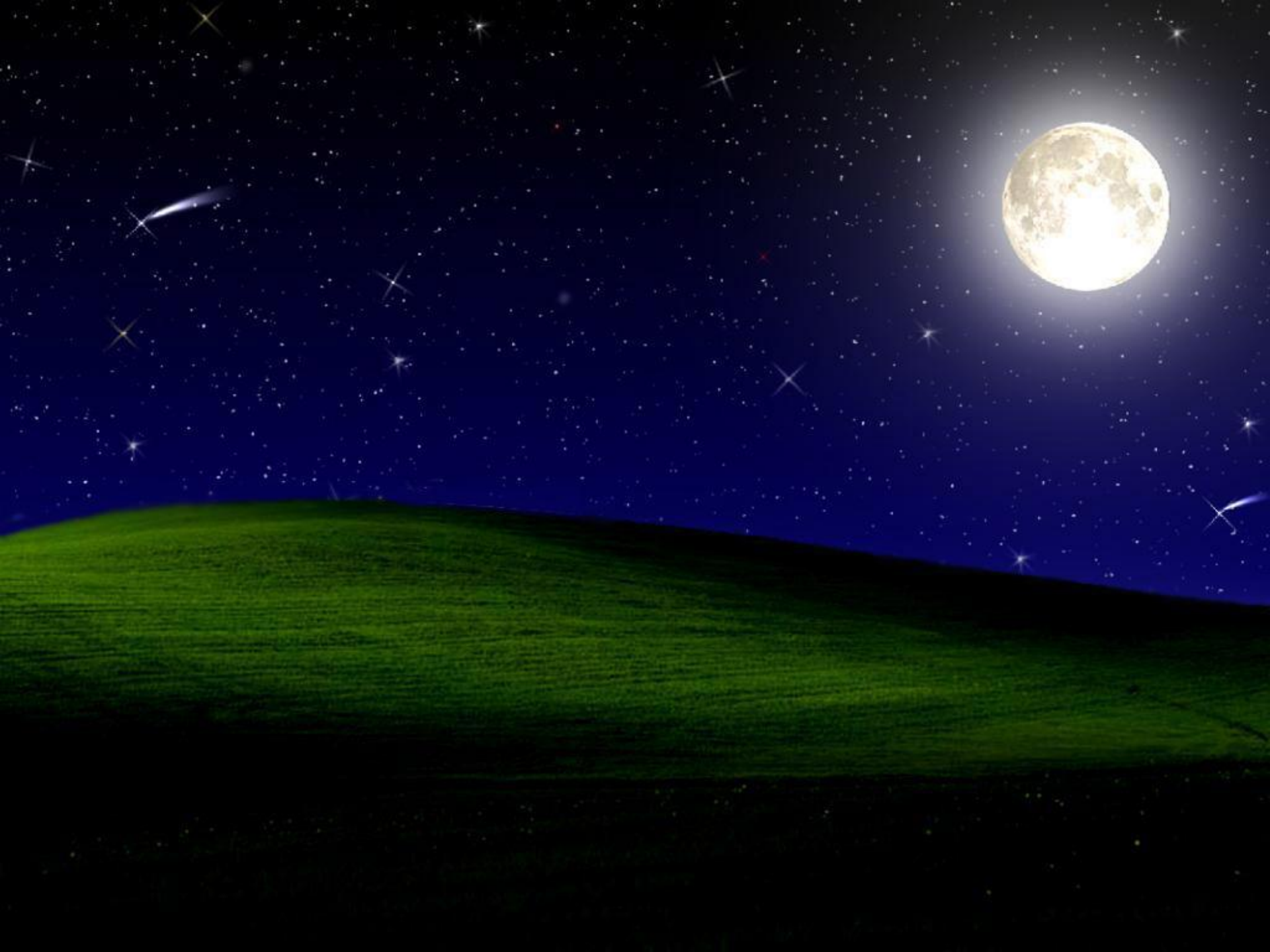

Спасибо за внимание !