Состав числа

7

Разработала
учитель I кв. кат.
МОУ Алешковской СОШ
Попкова Т.В.

Найдите значения выражений:

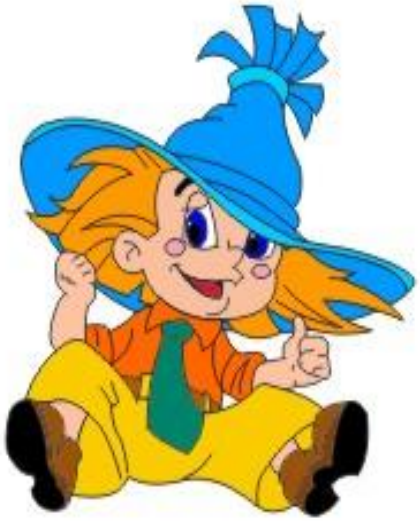

3 + 3 = 6

4 + 2 = 6

2 + 4 = 6

3 +2 = 5

2 + 3 = 5

4 + 1= 5

1 + 4 = 5

7 + 1 = 8

1 + 7 = 8

4 + 4 = 8

6 + 2 = 8

2 + 6 = 8

5 + 3 = 8

3 + 5 = 8

Отгадайте загадку:

Хорошо известно всем –
Дней в неделе ровно …
Гномов 7, и 7 козлят,
«Семь раз отмерь» всем говорят,
Мы попробуем сейчас
Семёрку написать 7 раз.
Красиво, прилично,
Чтоб поставили «отлично»!

7

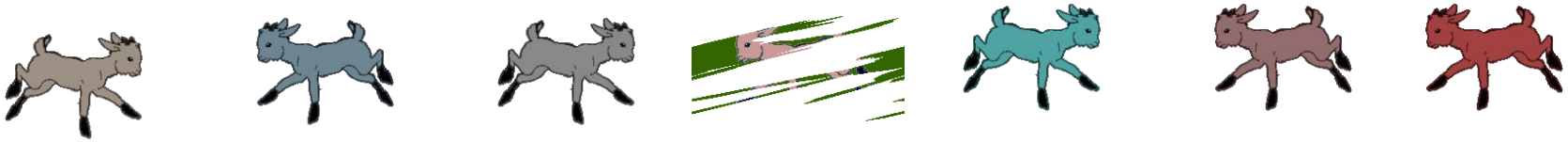

Сколько шариков?
Разделите шарики на 2 группы по разным признакам?

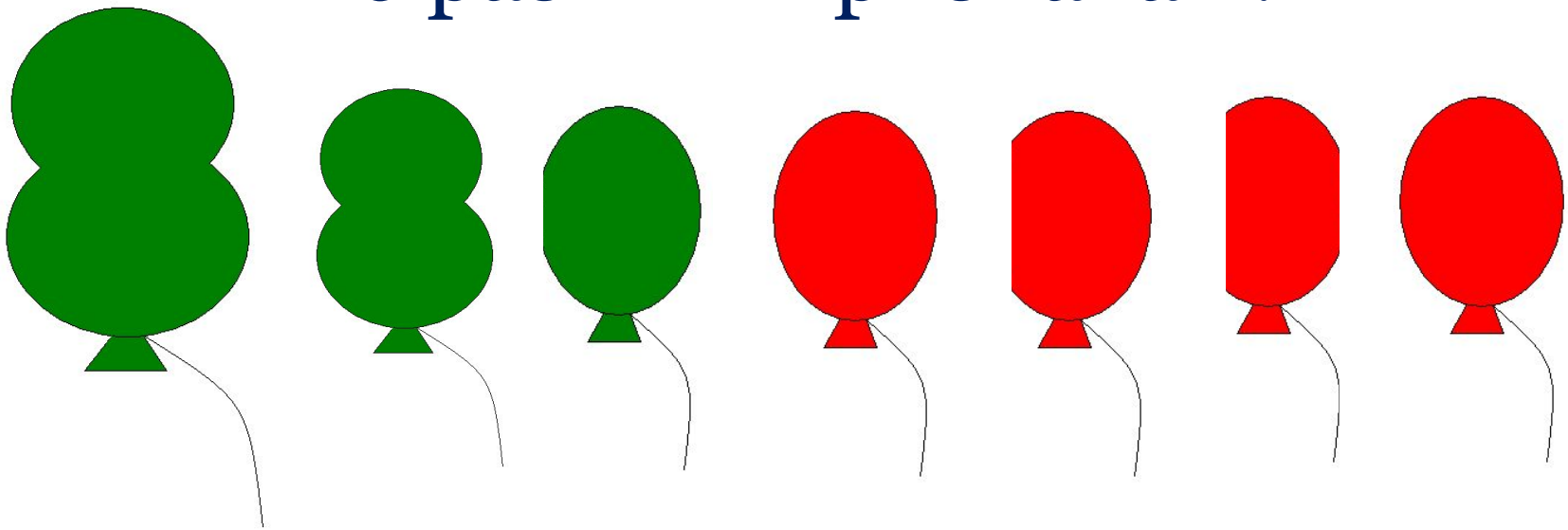

Какие равенства можно записать?

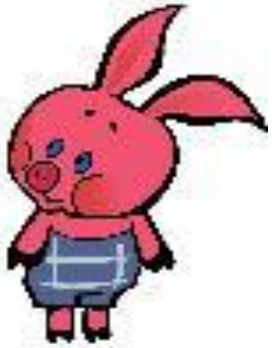

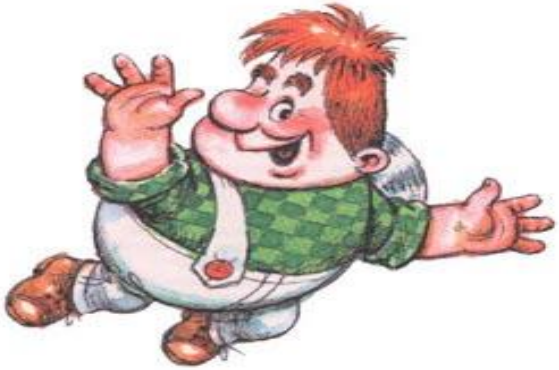

По цвету

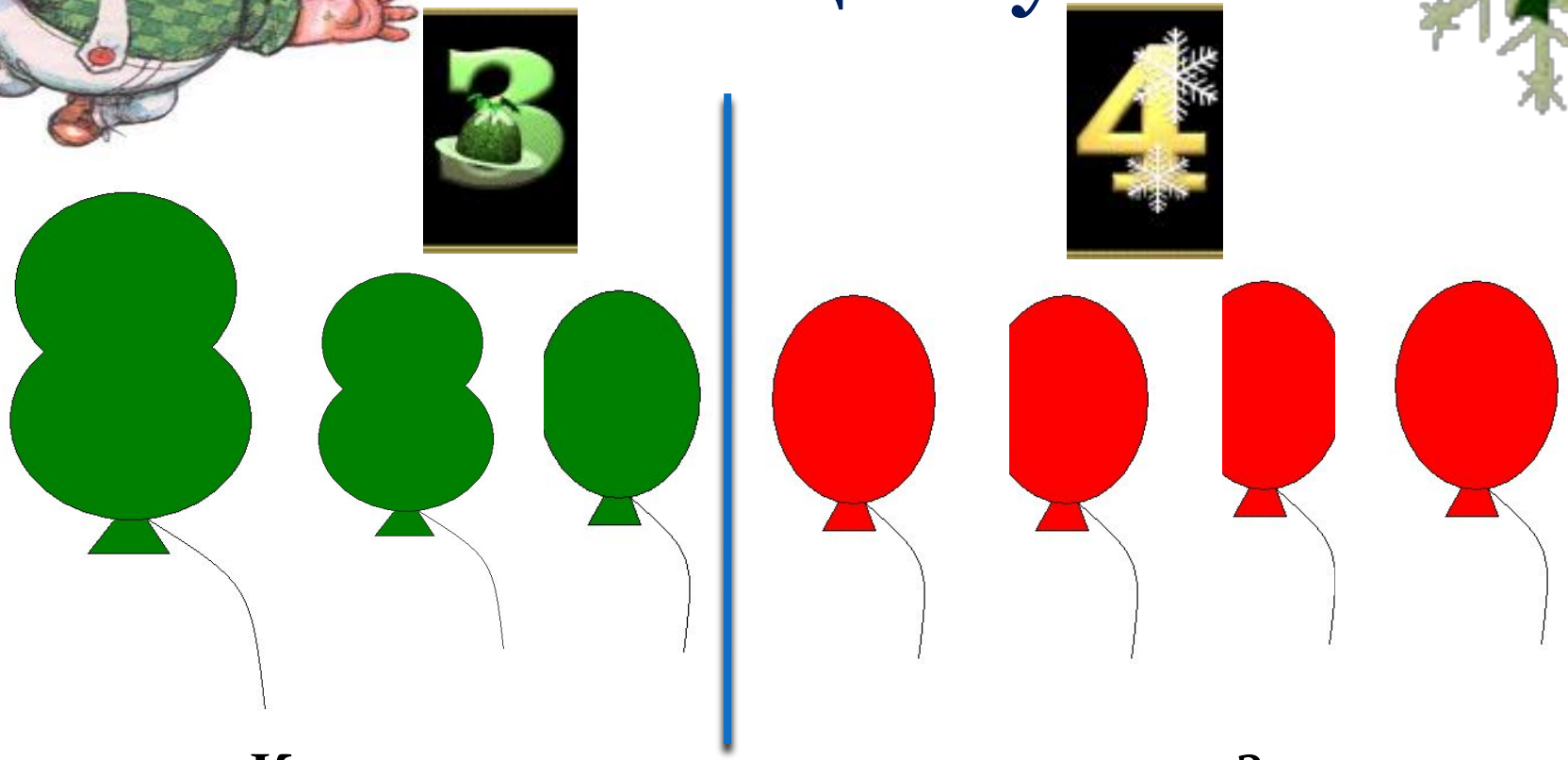

Какие равенства можно записать?

3 + 4 = 7

4 + 3 = 7

По размеру

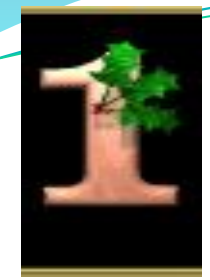

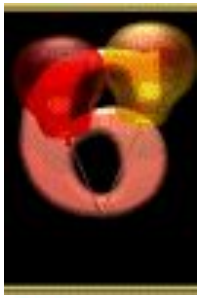

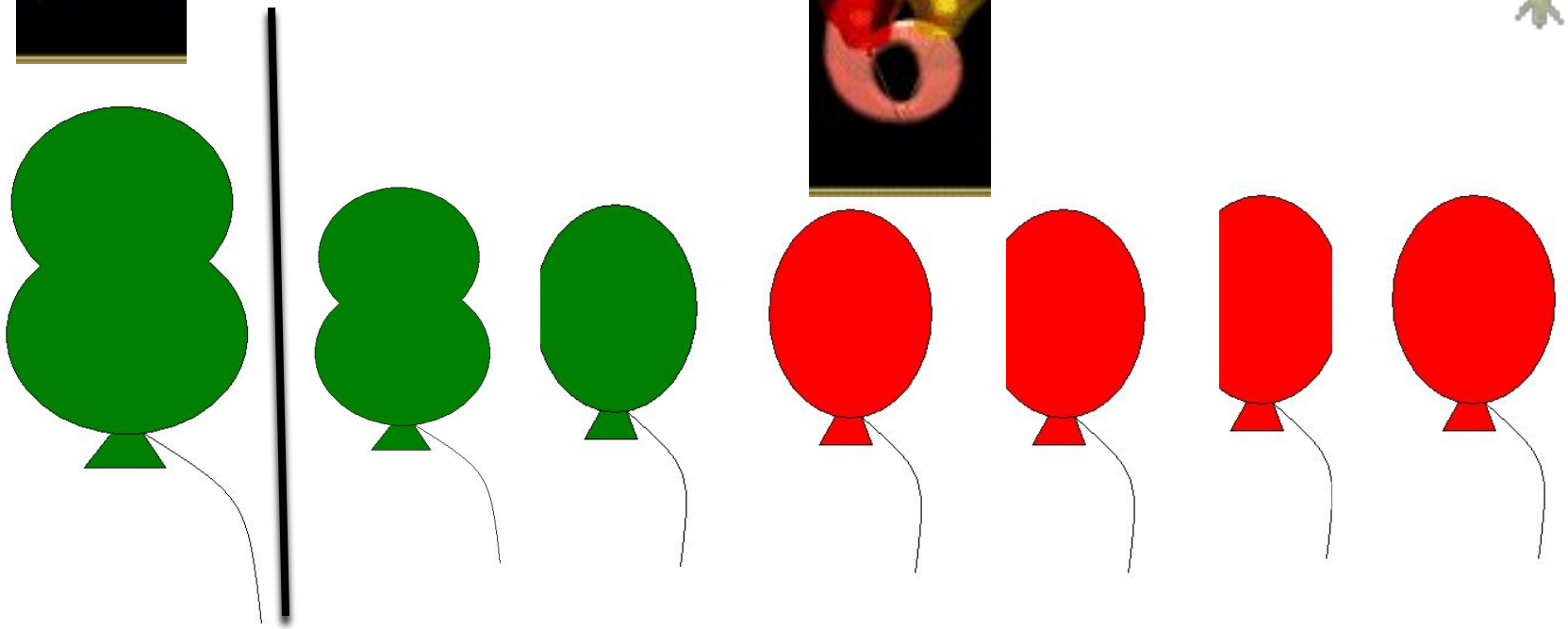

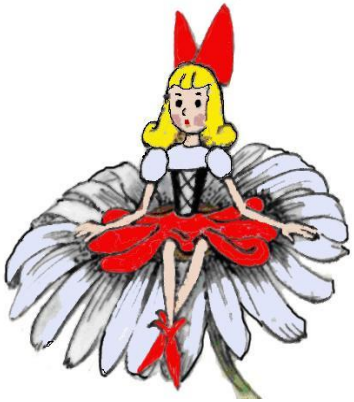

Какие равенства можно записать?

1 + 6 = 7 **6 + 1 = 7**

По форме

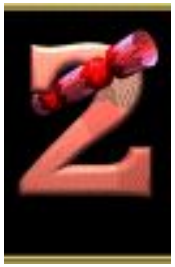

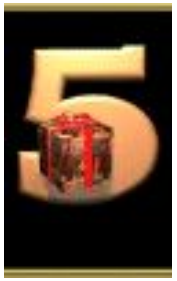

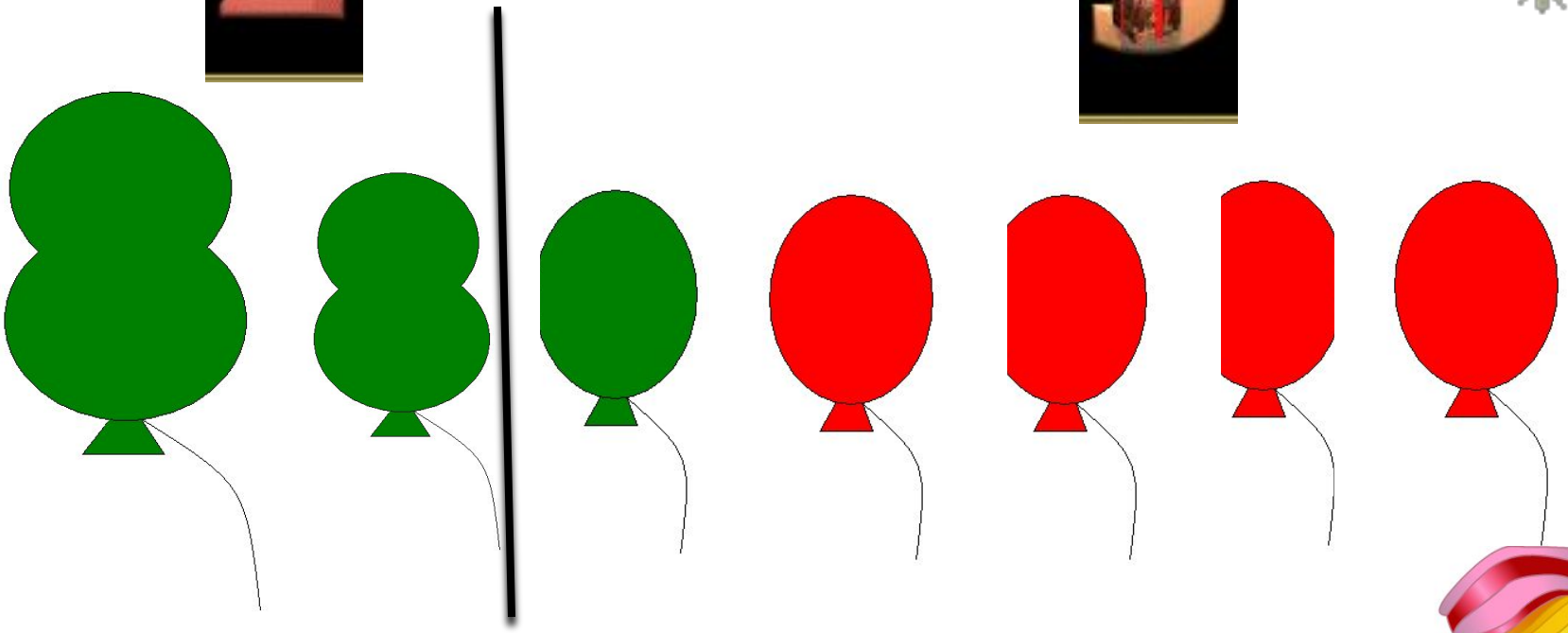

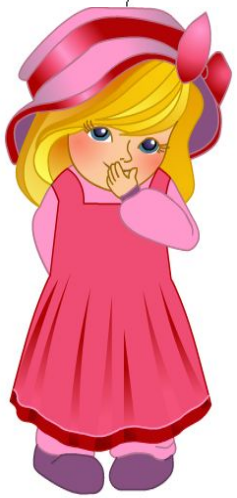

Какие равенства можно записать?

2 + 5 = 7

5 + 2 = 7

Выберите равенства к рисункам:

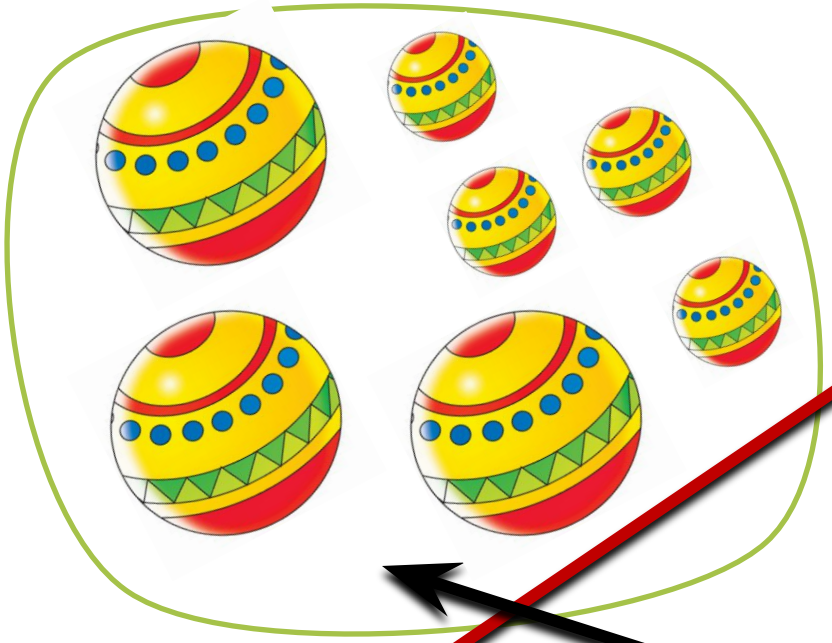

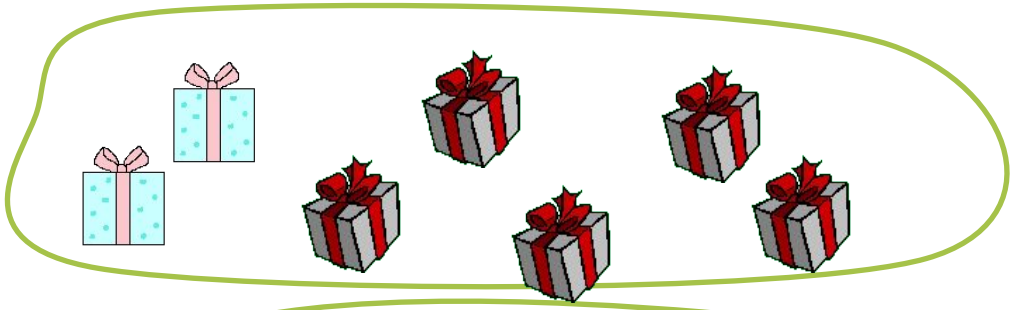

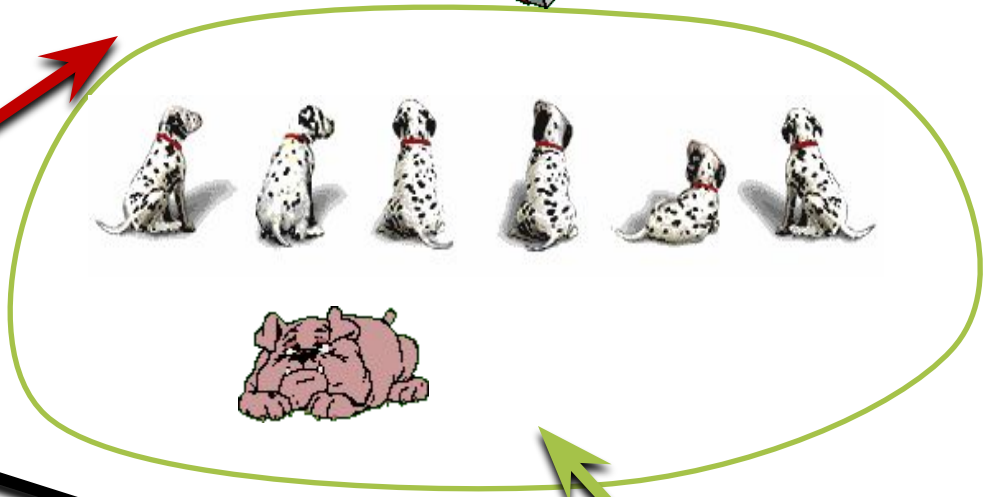

5 + 2 = 7
2 + 5 = 7

4 + 3 = 7
3 + 4 = 7

6 + 1 = 7
1 + 6 = 7

Запишите примеры, постарайтесь запомнить.

Заполните пропуски:

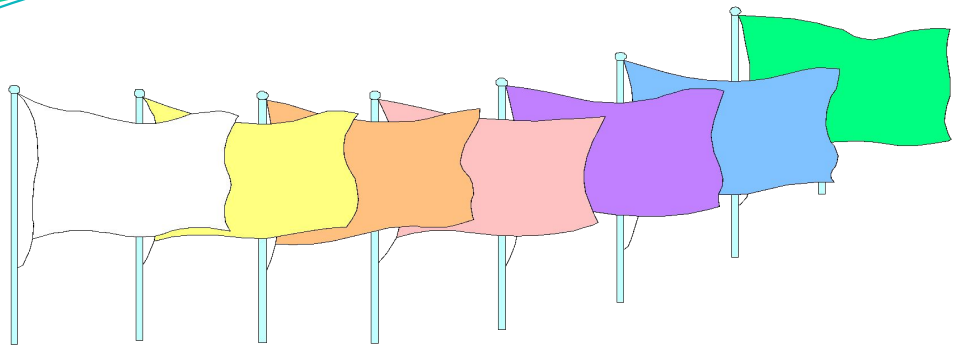

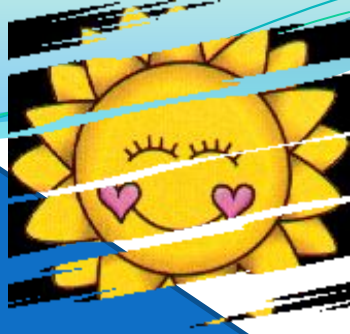

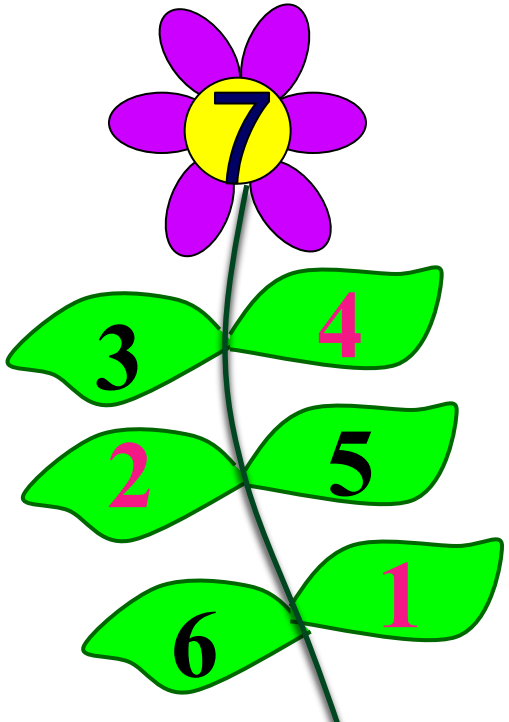

7

6	1
1	6
5	2
5	2
4	3
3	4

А теперь выполните задания в тетради:

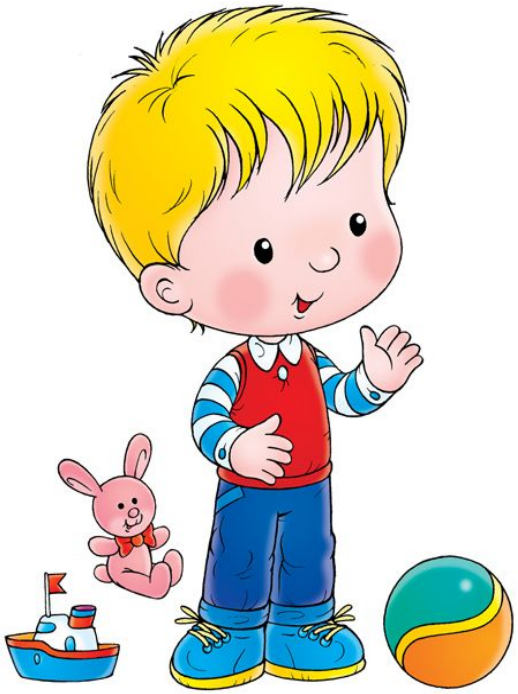

№ 86

№ 87 (1)

№ 89 (4)

Проверьте себя! 7 – это…

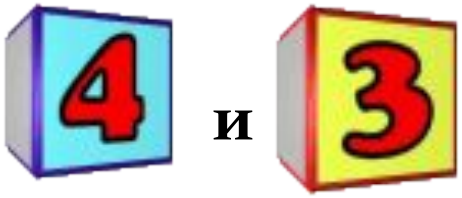

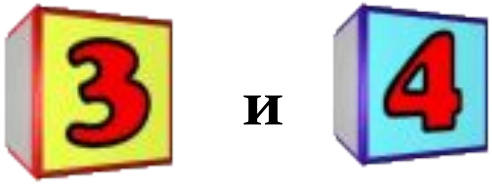

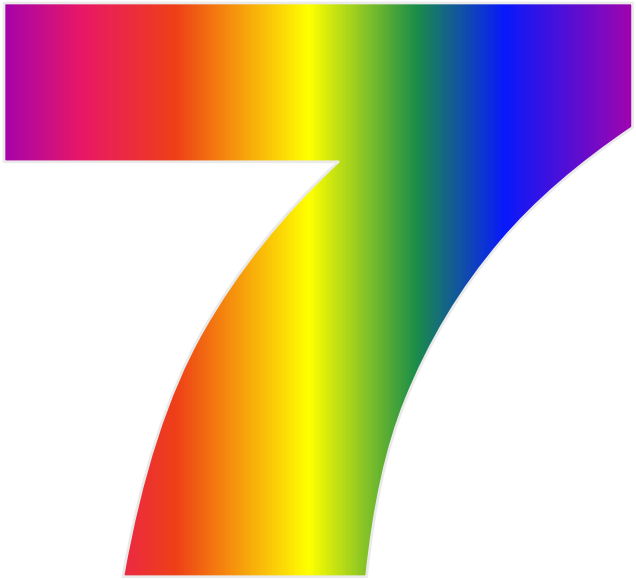

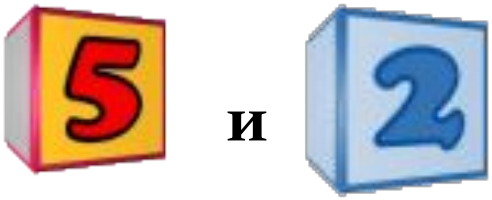

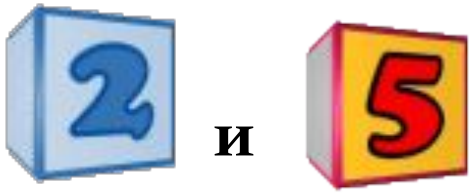

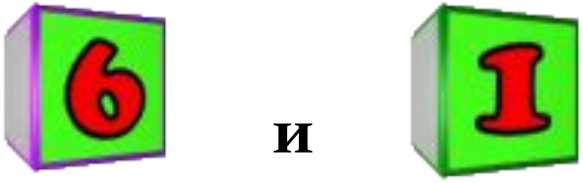

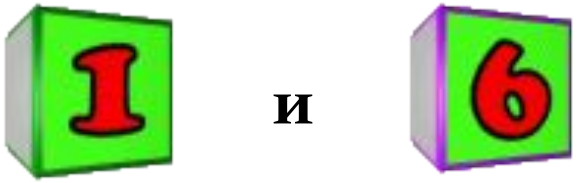

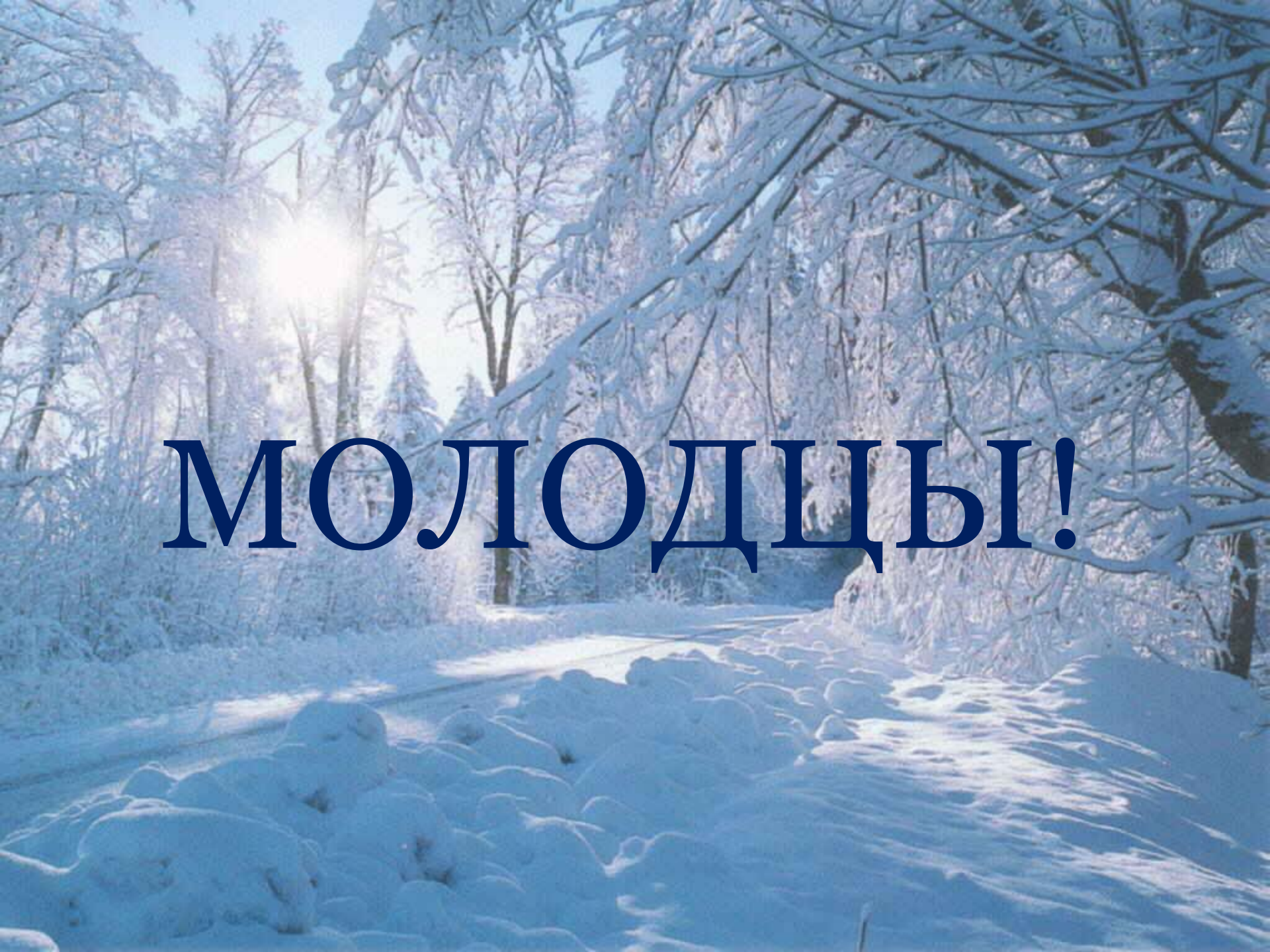
МОЛОДЦЫ!