* Геометрия
Семь раз отмерь

Гариленко Т.М.
МБОУ «СОШ №10»

Семь раз отмерь

1.

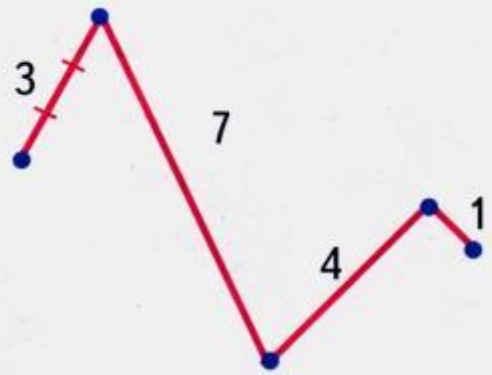

Длина ломаной — это сумма длин всех её звеньев.

Единичный отрезок ⊢⊣

- Найди длину нарисованной ломаной.

2. *Периметр многоугольника* — это сумма длин всех его сторон.

- Найди периметры изображённых многоугольников.

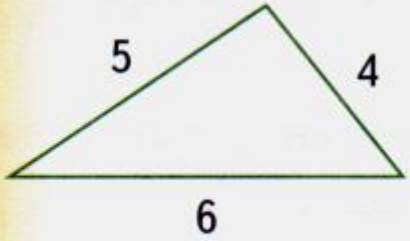

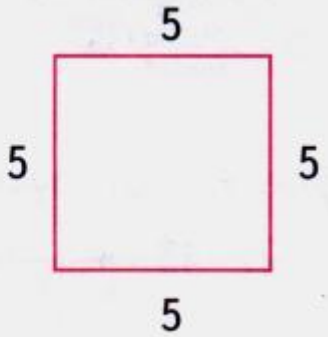

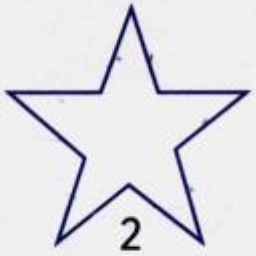

все стороны равны 2

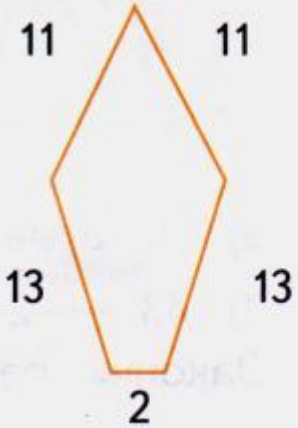

3. *Площадь фигуры*, состоящей из единичных квадратов, — это число таких квадратов.

- Найди площади нарисованных фигур.

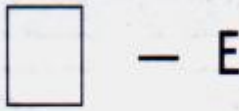

— Единичный квадрат

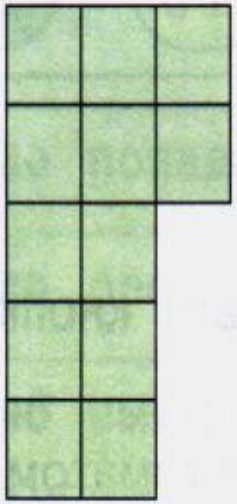

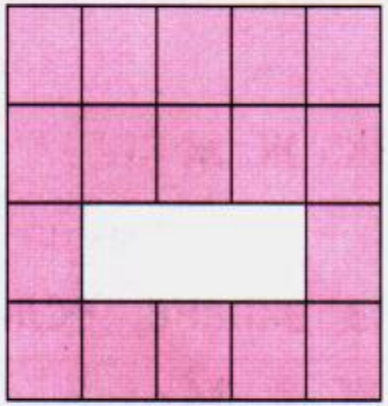

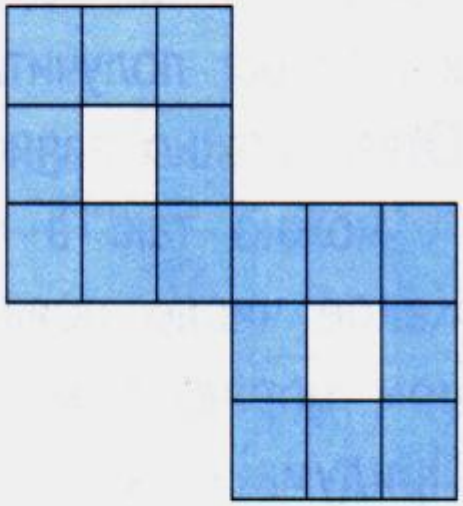

100 сантиметров — **1 метр.**

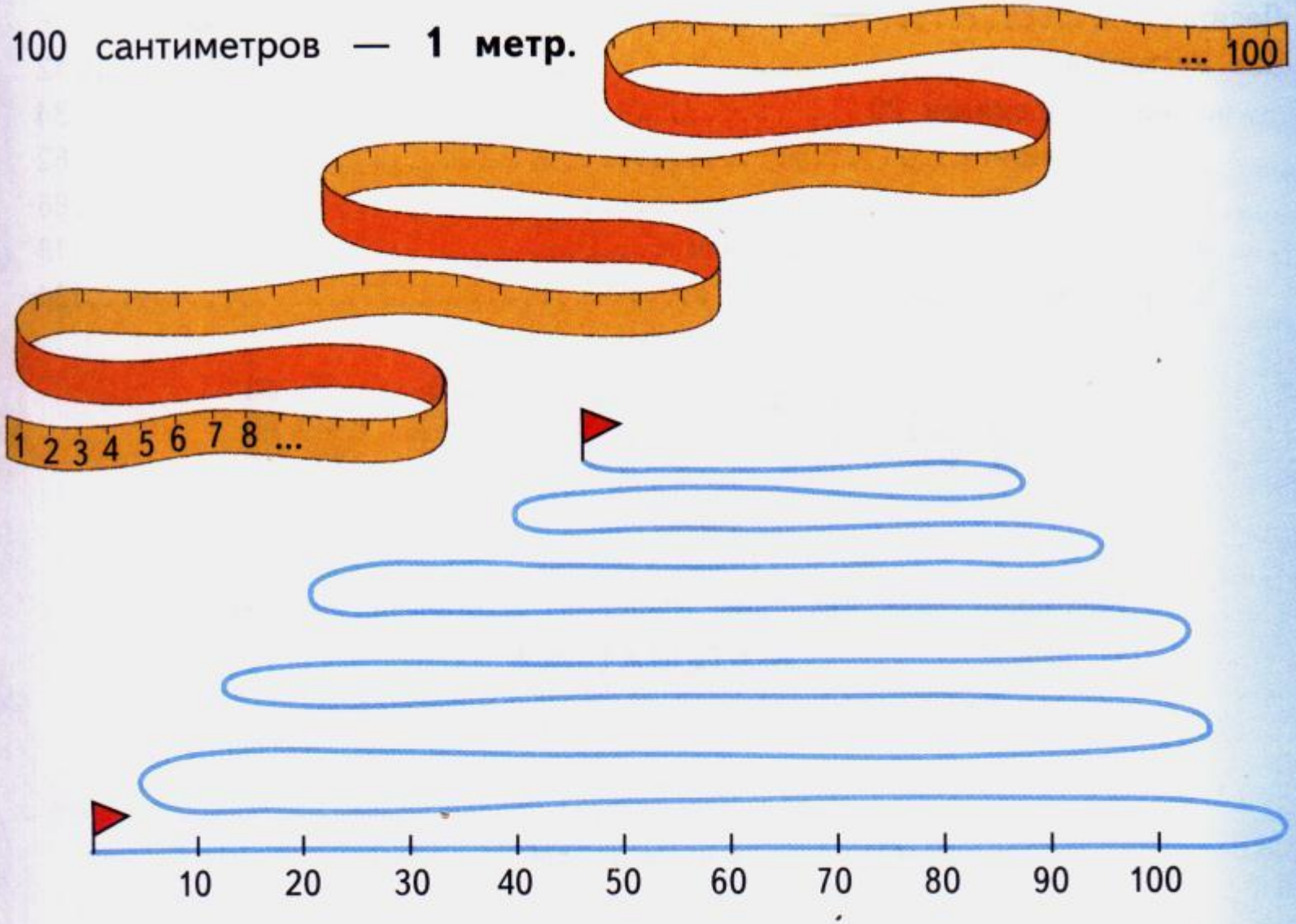

Десять раз по 100 метров — **1 километр.**

Единицы измерения площади

Прямоугольный участок со сторонами 1 метр и 100 метров — это **1 сотка.**

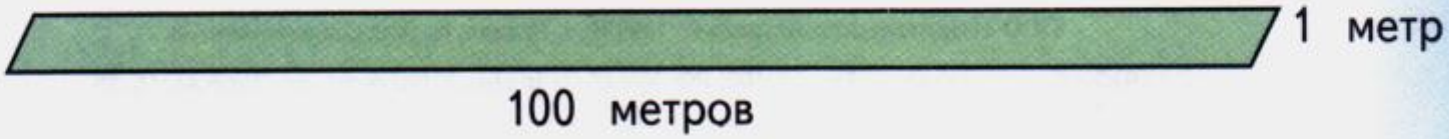

Квадратный участок со сторонами 100 метров — **1 гектар.**

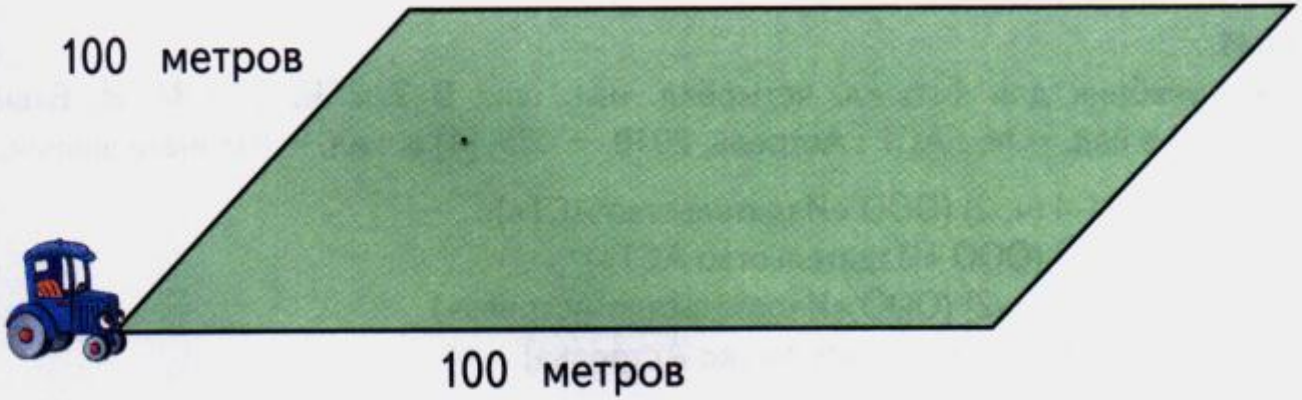