УРОК-ПРАКТИКУМ

Измерение площади фигуры с помощью палетки.

4 класс

Вспомни пройденное

Выберите правильное утверждение:

а) Площадь-это внутренняя часть геометрической фигуры;

б) Площадь- это сумма длин всех сторон.

в) Площадь-это всё, что находится вокруг фигуры.

Составь пять верных равенств, используя следующие значения площади:

19 га 15см^2 23 м^2

3 м^2 30000см^2 800м^2

7км^2 2300дм^2 1900 а

1500мм^2 7000000м^2

8 соток

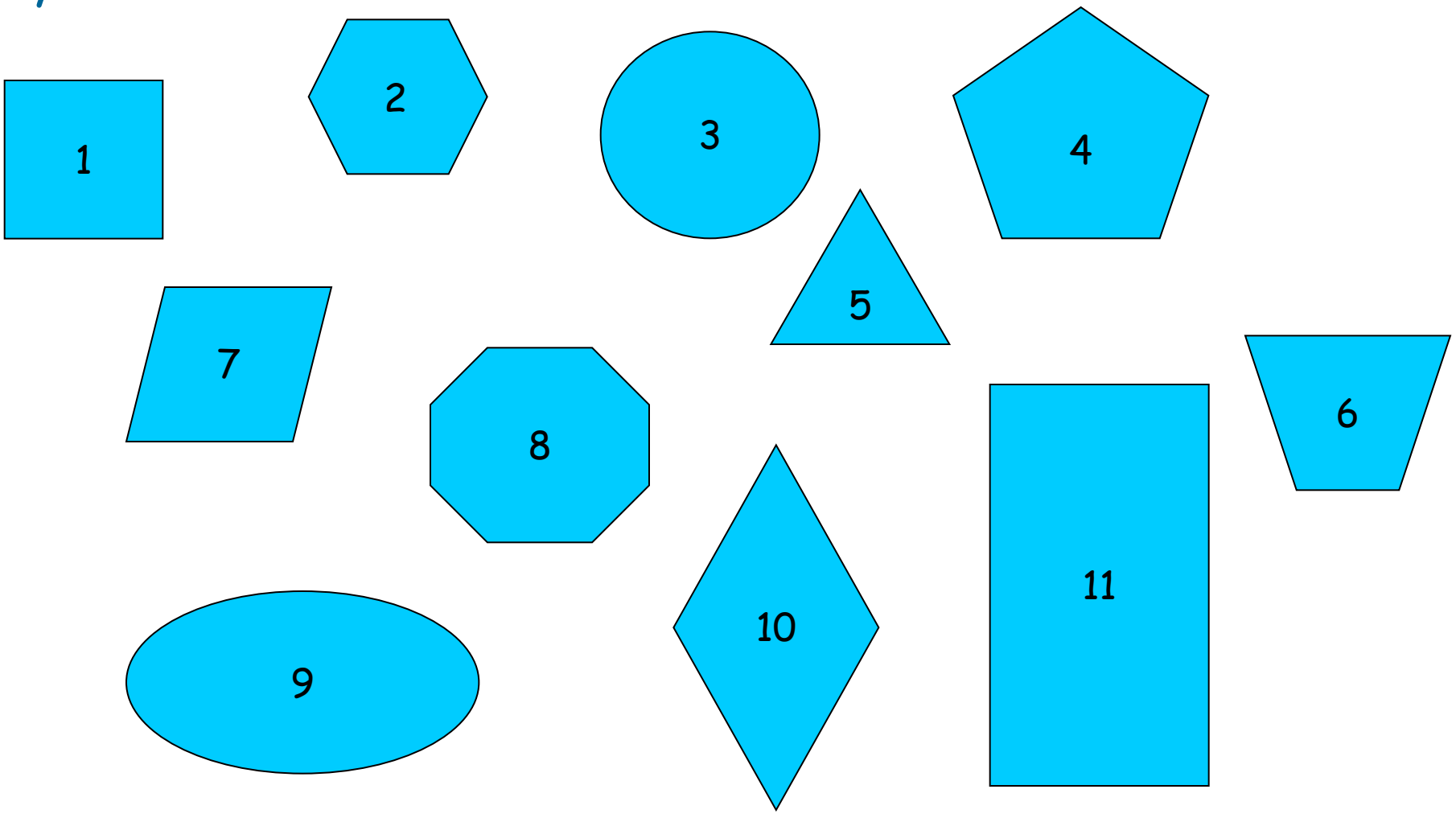

В геометрии встречаются различные фигуры.

-Назовите, какие фигуры вы узнали?

-Выделите те фигуры, площадь которых умеете находить.

Подумай!

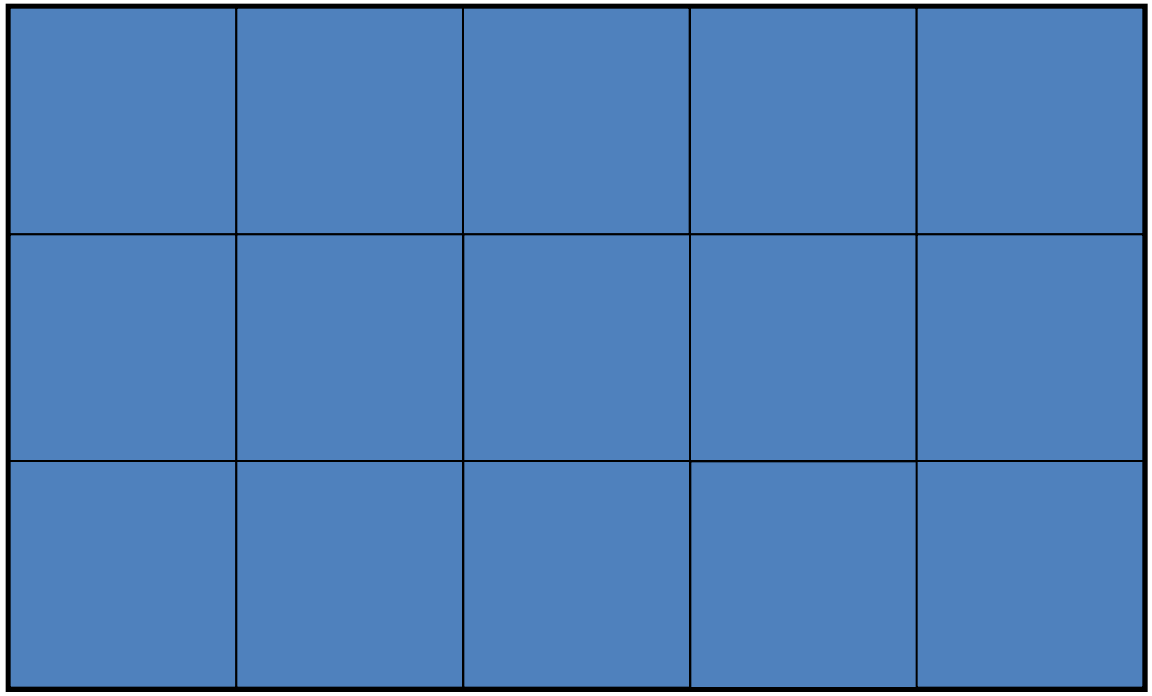

Найдите площадь прямоугольника.

Проверь !

3 см

5 см

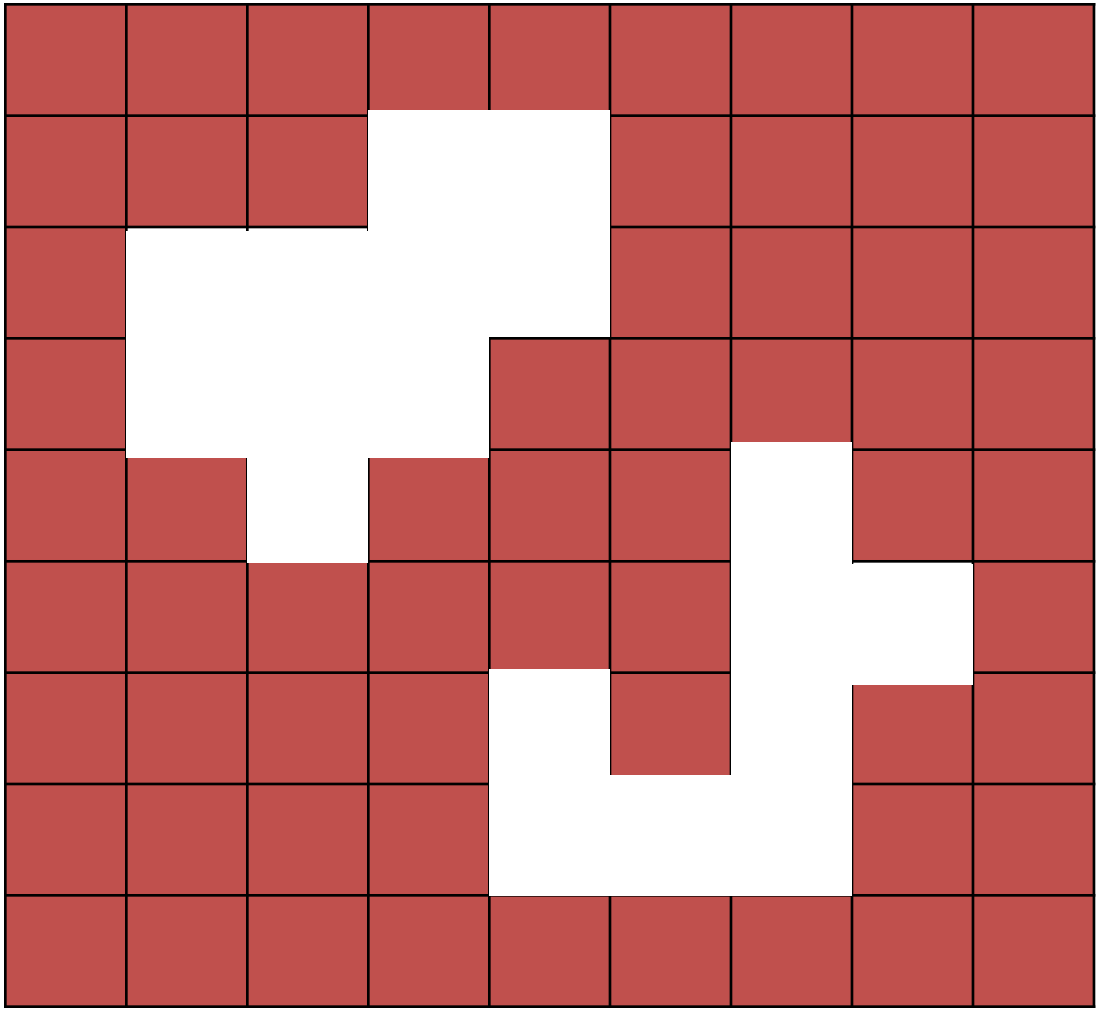

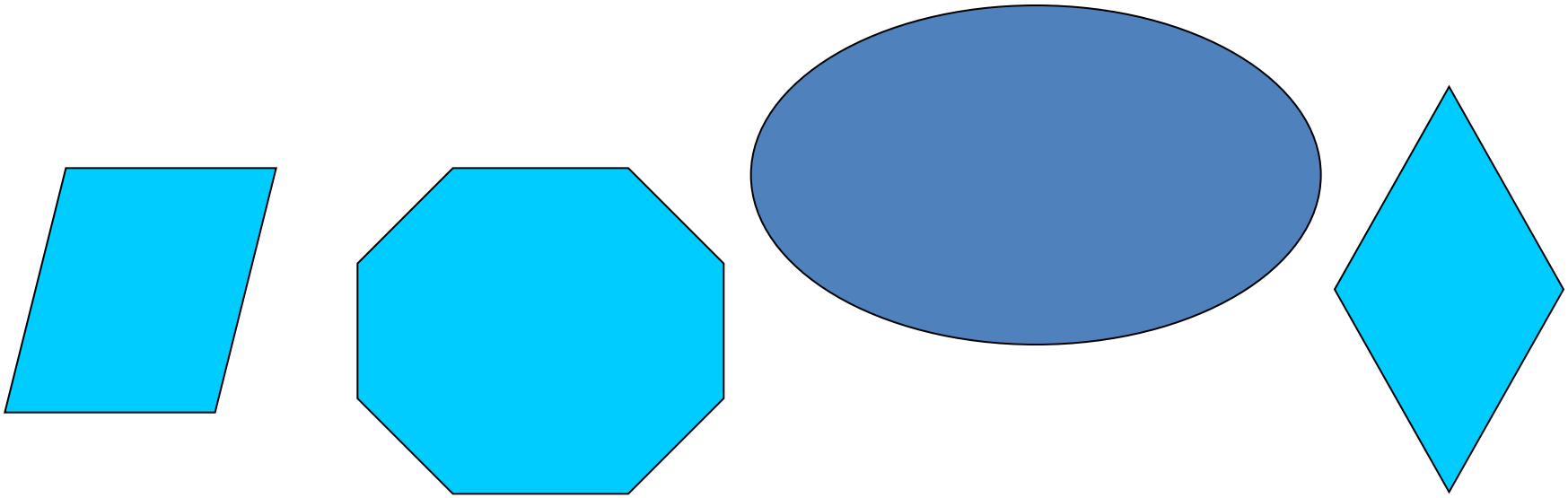

Сколько кафельных плиток необходимо для того, чтобы отремонтировать пол. Для этого нужно ли узнать площадь квадрата? Как мы нашли недостающие плитки?

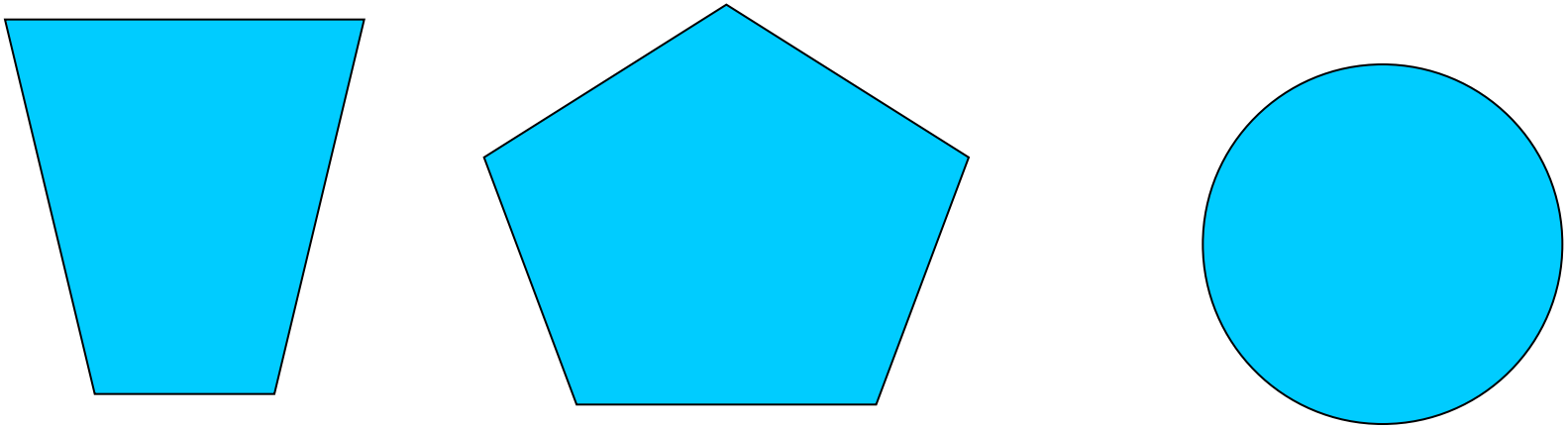

Как же находим площади остальных фигур?

Где в окружающей жизни мы встречаемся с предметами, в основе которых лежат фигуры с кривыми линиями?

ЗЕРКАЛА

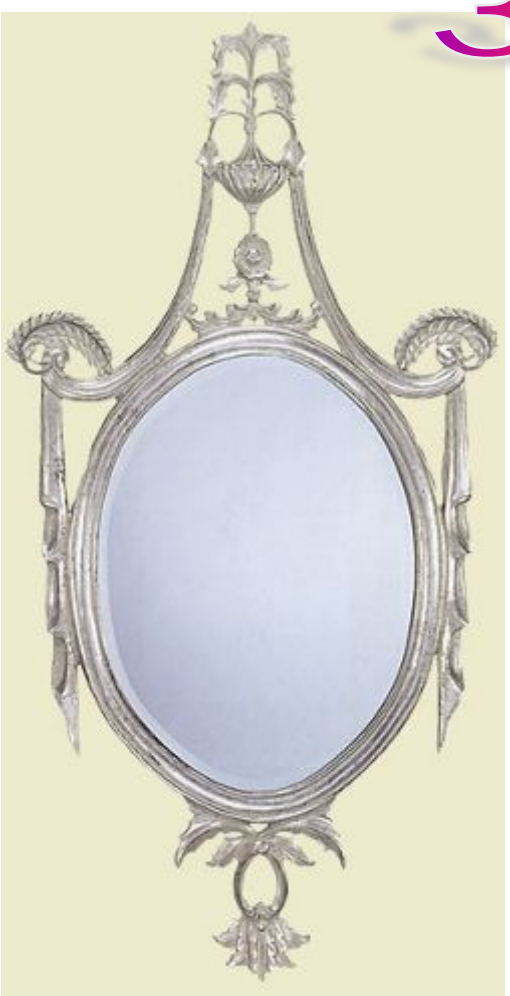

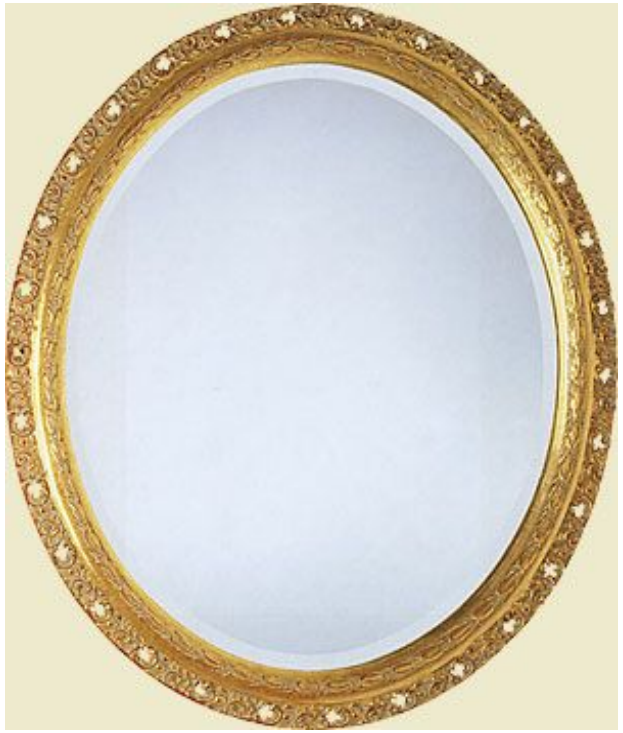

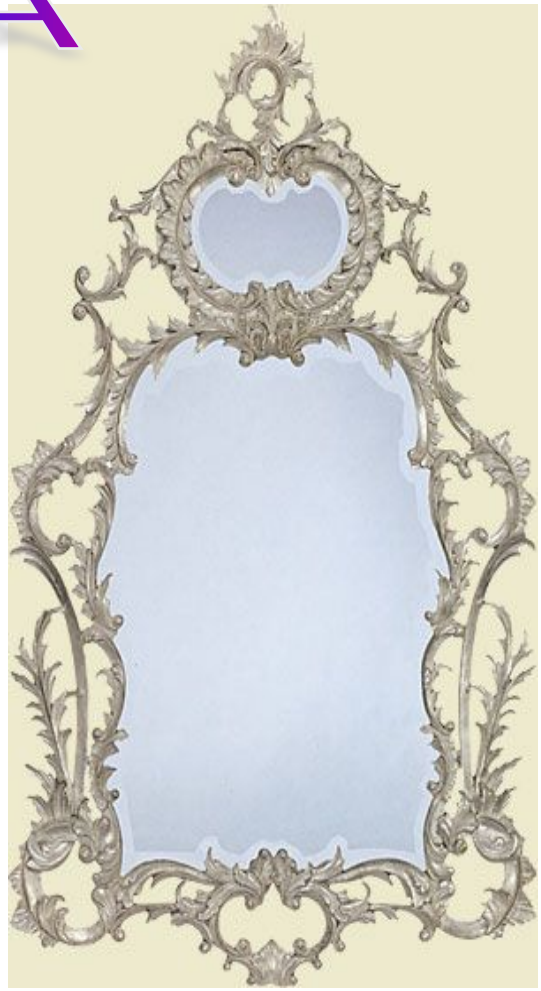

БАССЕЙНЫ

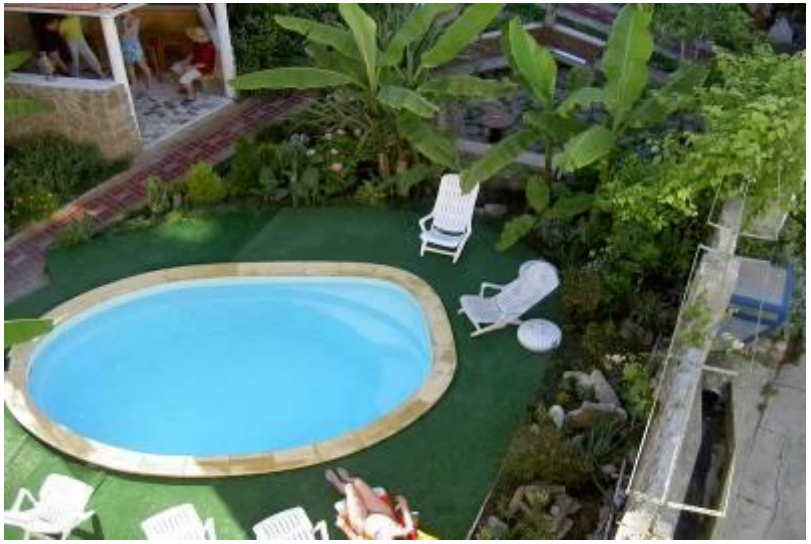

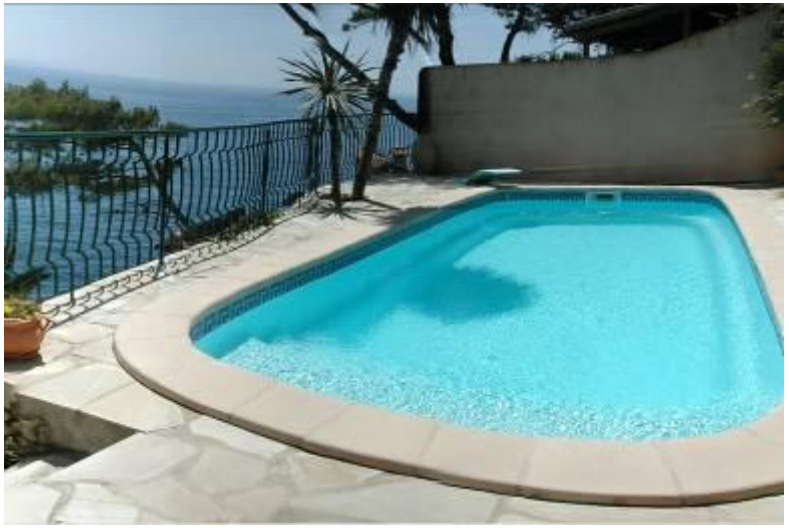

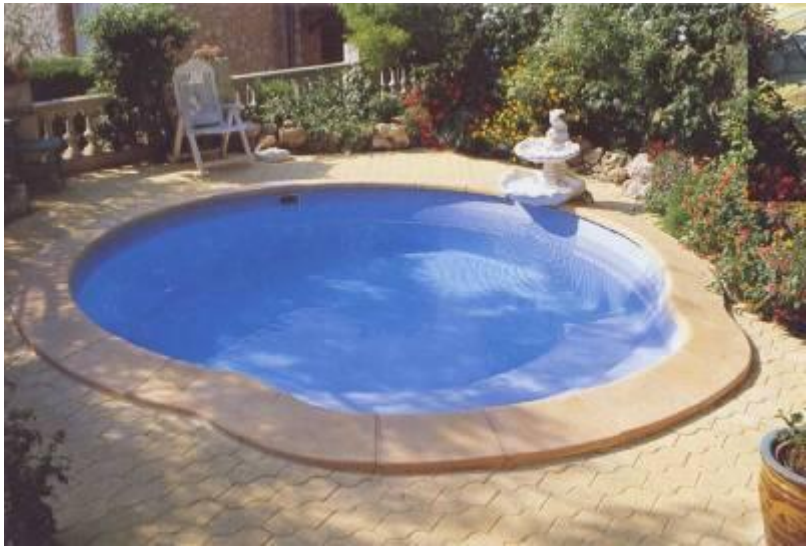

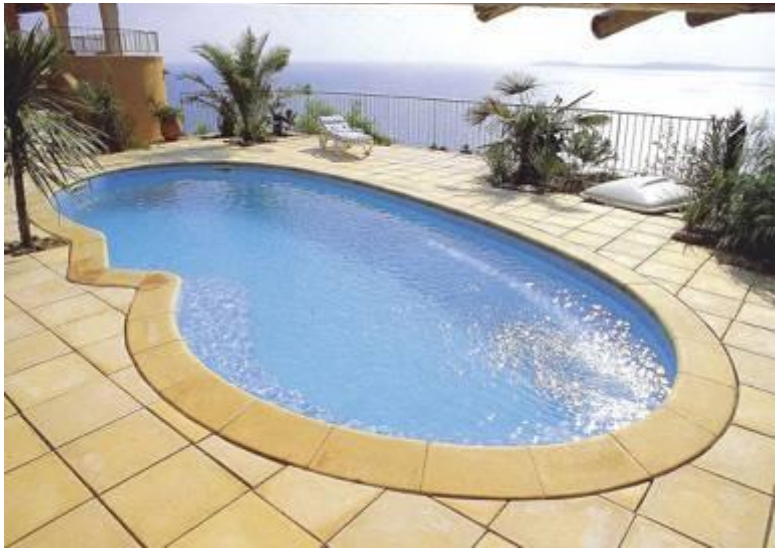

НАТЯЖНЫЕ ПОТОЛКИ

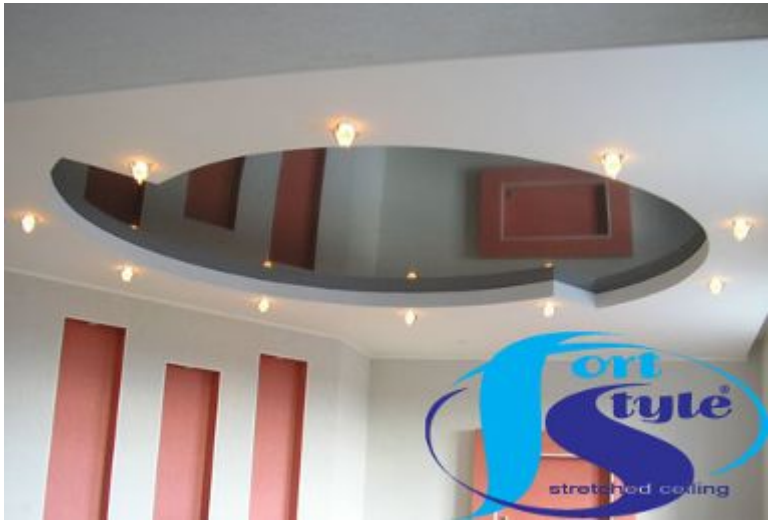

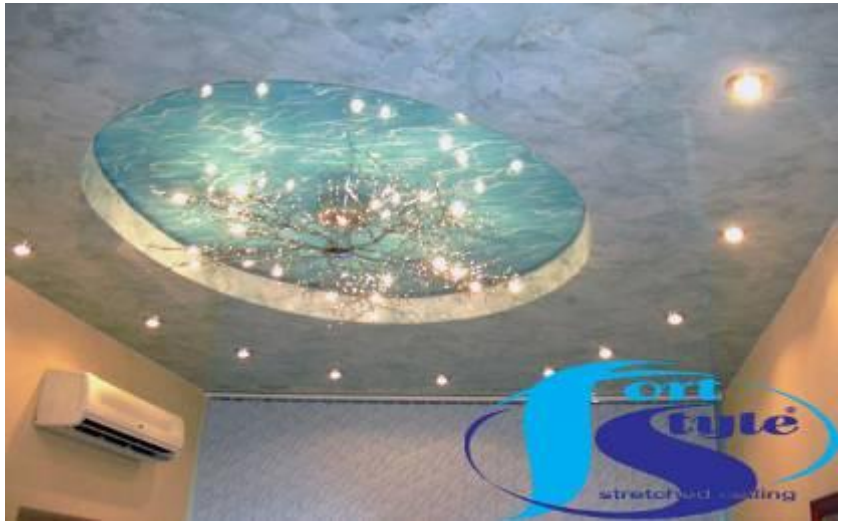

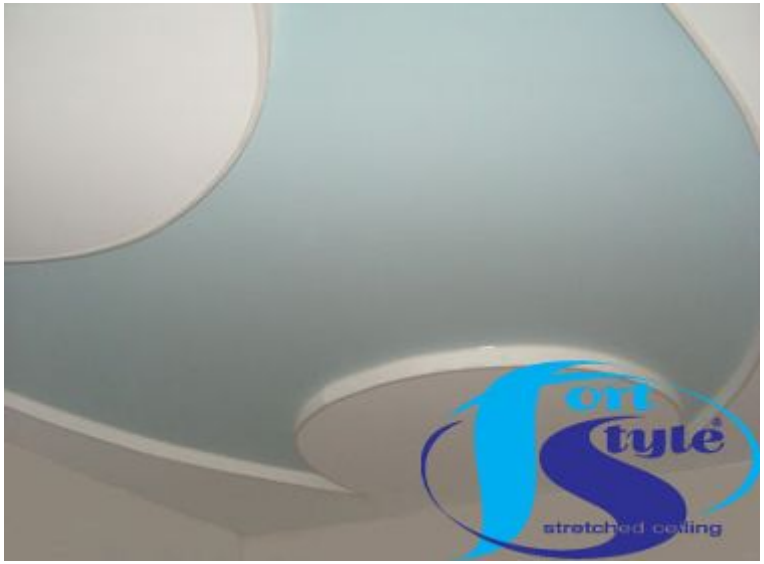

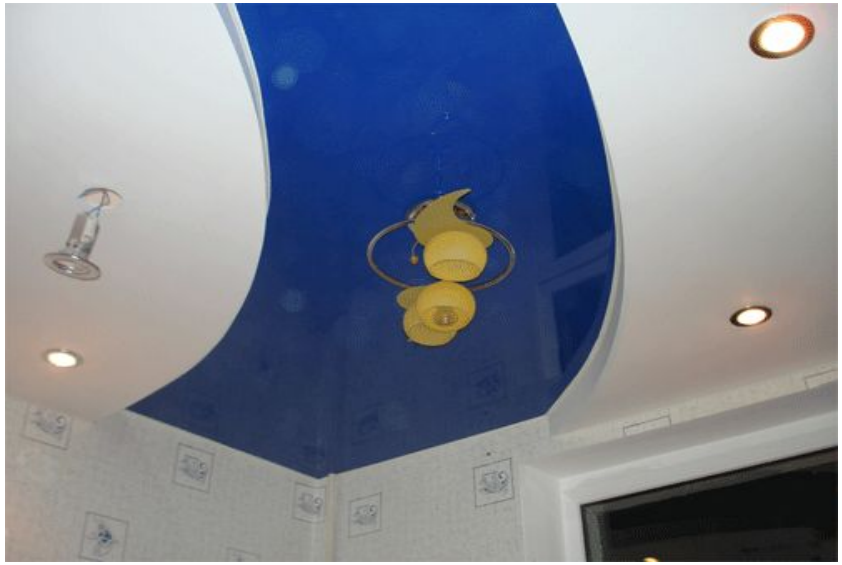

Палетка

Палетка-это прозрачная плёнка, разделённая на равные квадраты.

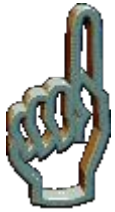

- Измерьте, чему равна сторона квадрата.

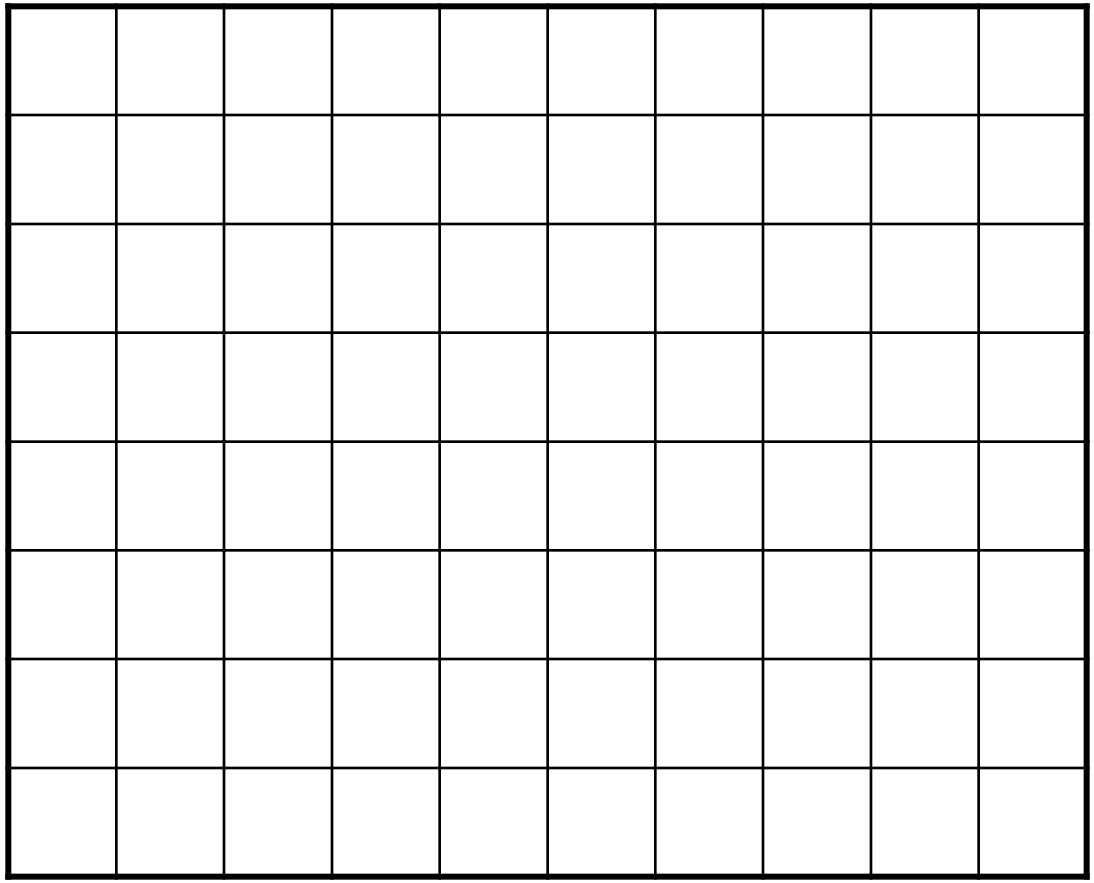

- На какие квадратные единицы разделена ваша палетка?

Вычисление площади с помощью палетки

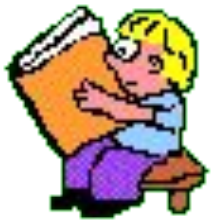

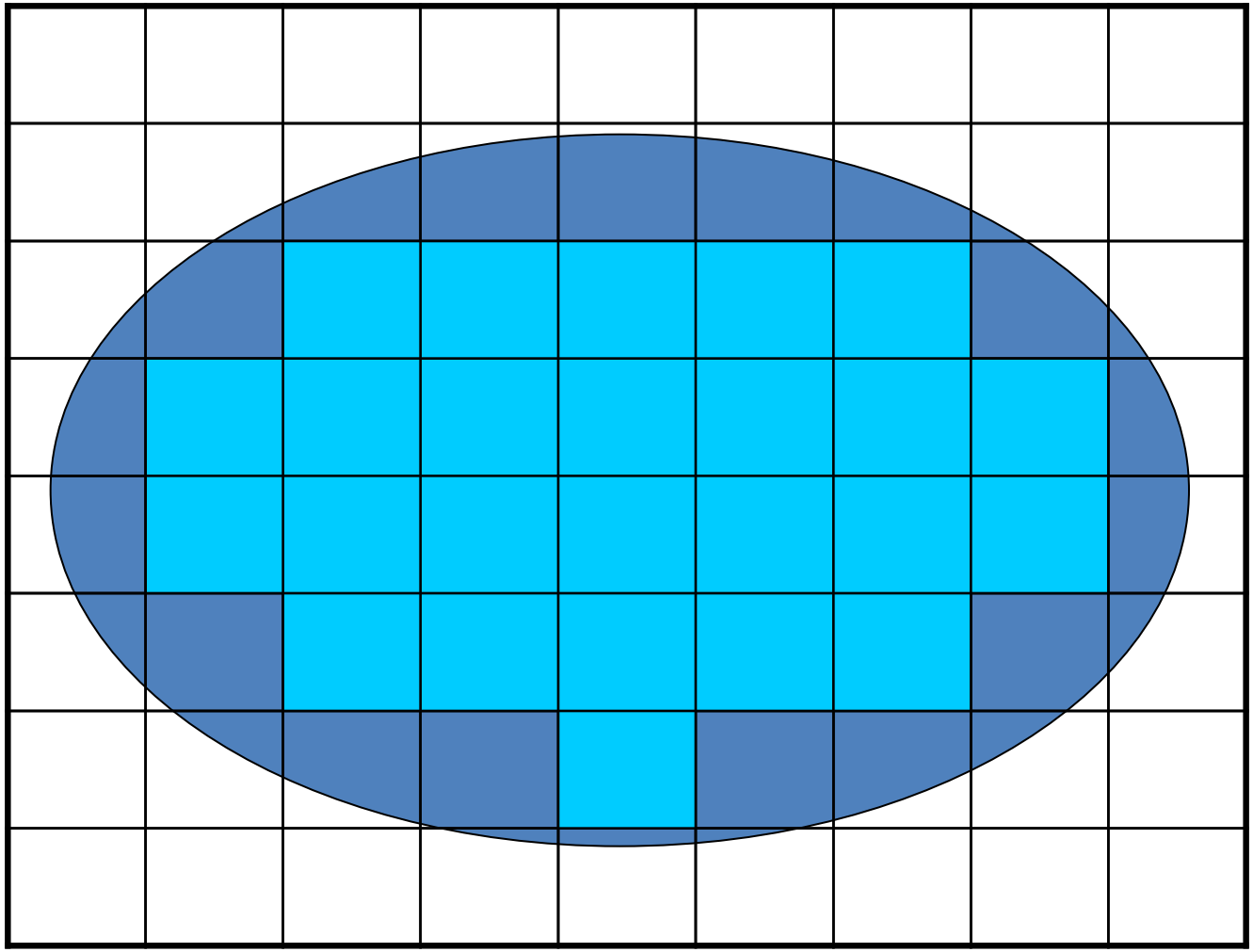

- Накладываем палетку.

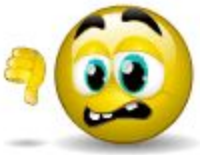

- Считаем количество полных квадратов в фигуре.

Гриша насчитал 25 полных клеток
и
решил, что площадь
данной фигуры-25 см^2.

Кто из них прав?

Как же быть?

Коля решил к полным квадратам
добавить количество неполных и у него
площадь квадрата 53см^2
25+28=53

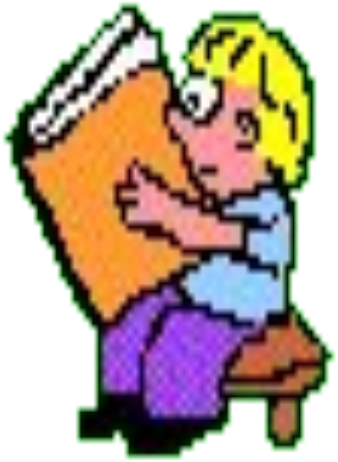

-Считаем количество неполных квадратов и делим это число на 2:

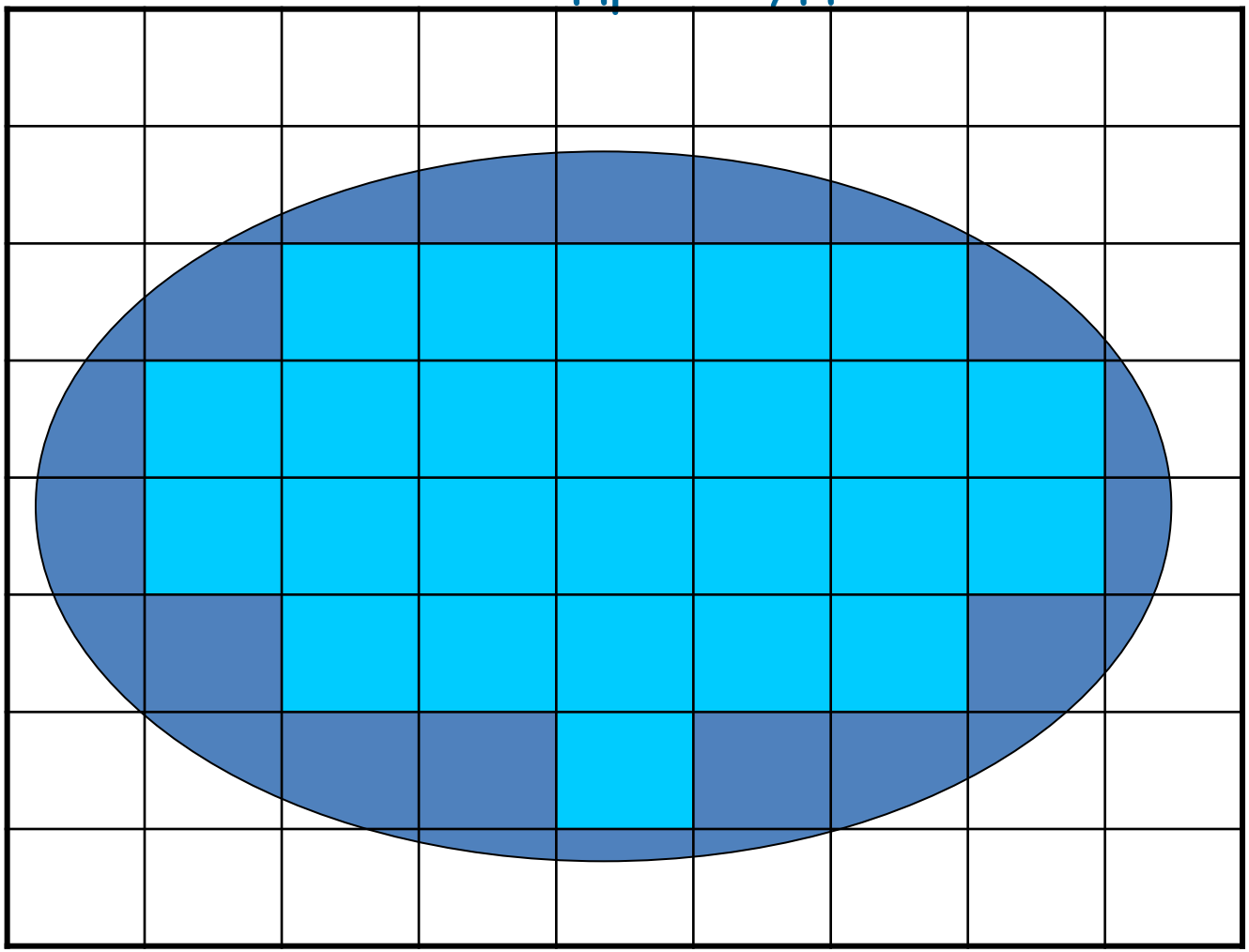

-Складываем количество полных квадратов и число неполных квадратов, делённое на 2:

28:2=14(кв)

25+14=39(кв)

Ответ: площадь данной фигуры 39 см^2

Алгоритм вычисления площади с помощью палетки

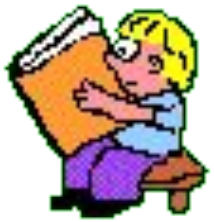

1. Наложи палетку.
2. Посчитай количество полных квадратов в фигуре.
3. Посчитай количество неполных квадратов и раздели это число на 2:
4.

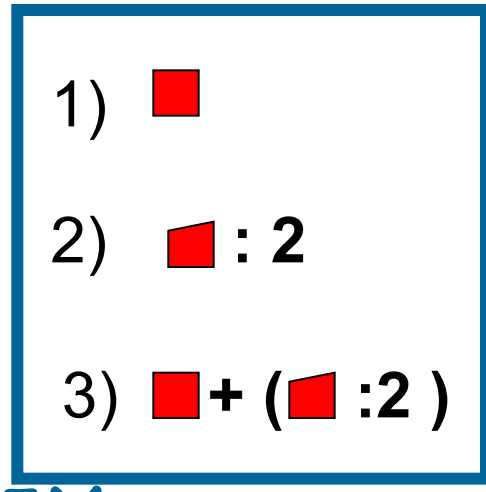

Сложи количество полных квадратов и число неполных квадратов, делённое на 2:

Практическая работа в группах.

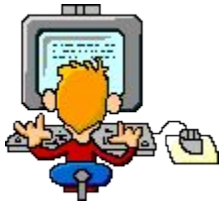

Задание :

- сделай план бассейна (вид сверху)
- вычисли, используя палетку :

  I вариант -площадь дна бассейна

  II вариант -площадь пола вокруг бассейна

.

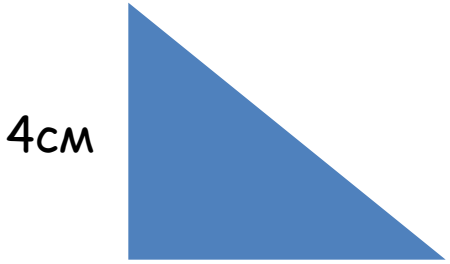

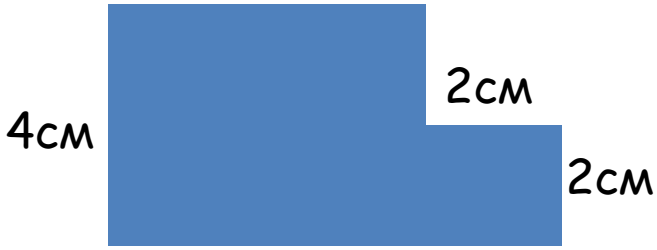

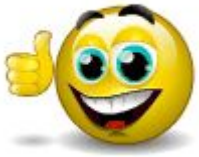

Задание :

- вычисли площадь следующих фигур

используя: 1) смекалку и знания

2) палетку.

Проверь себя!

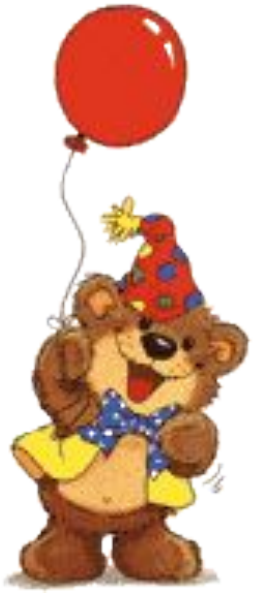

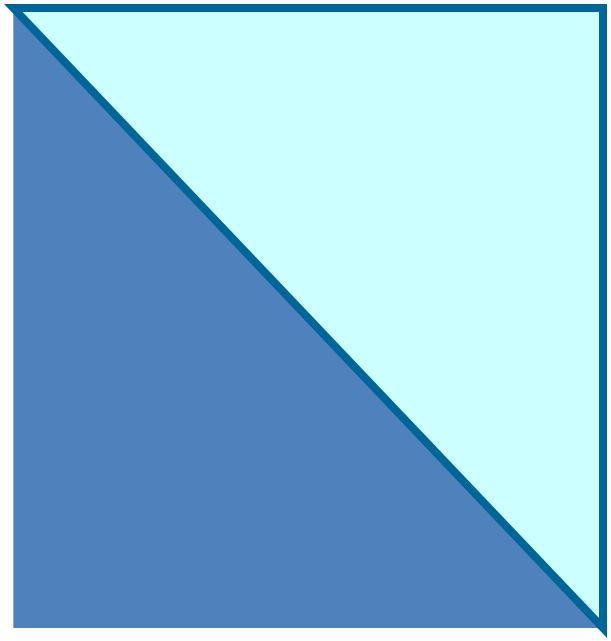

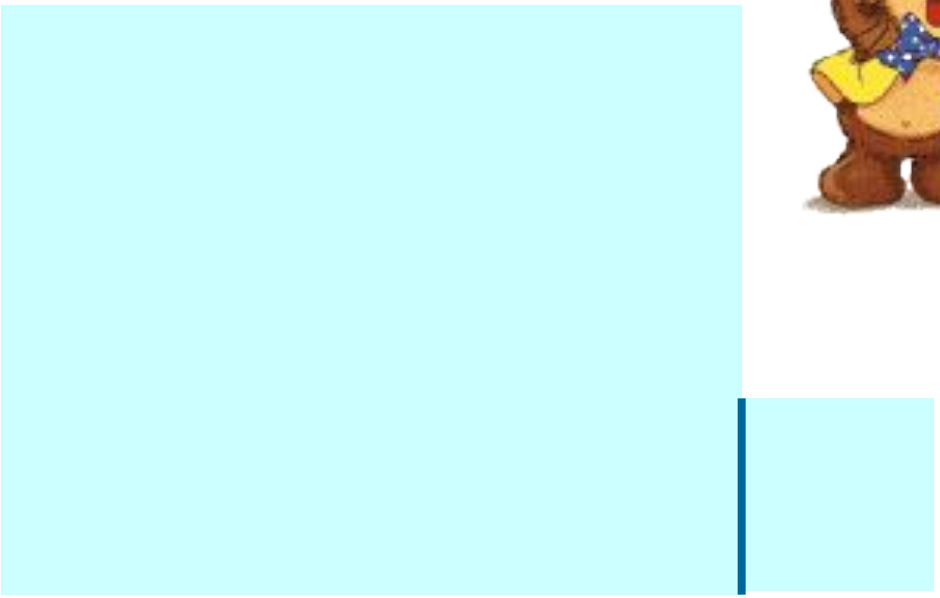