МАТЕМАТИКА

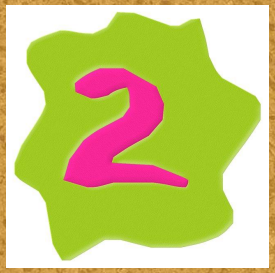

Задания на лето.

Иду во 2 класс.

Закрась красным цветом рисунки с однозначными числами, а синим – с двузначными.

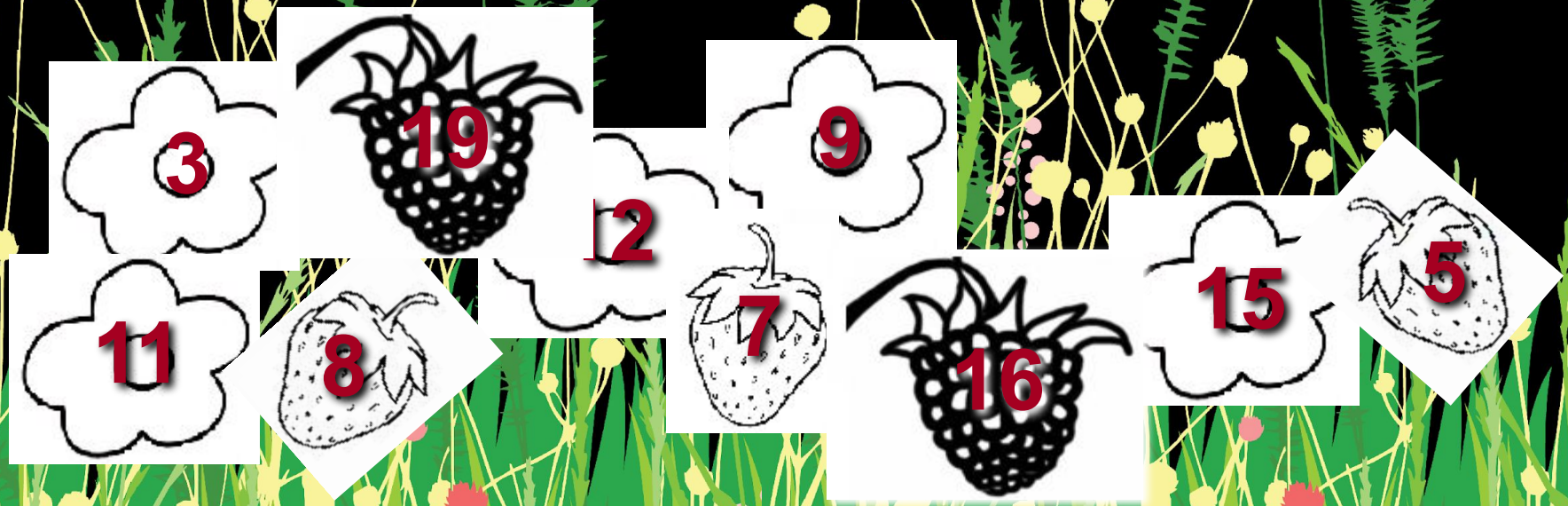

Закрась красным цветом рисунки с однозначными числами, а синим – с двузначными.

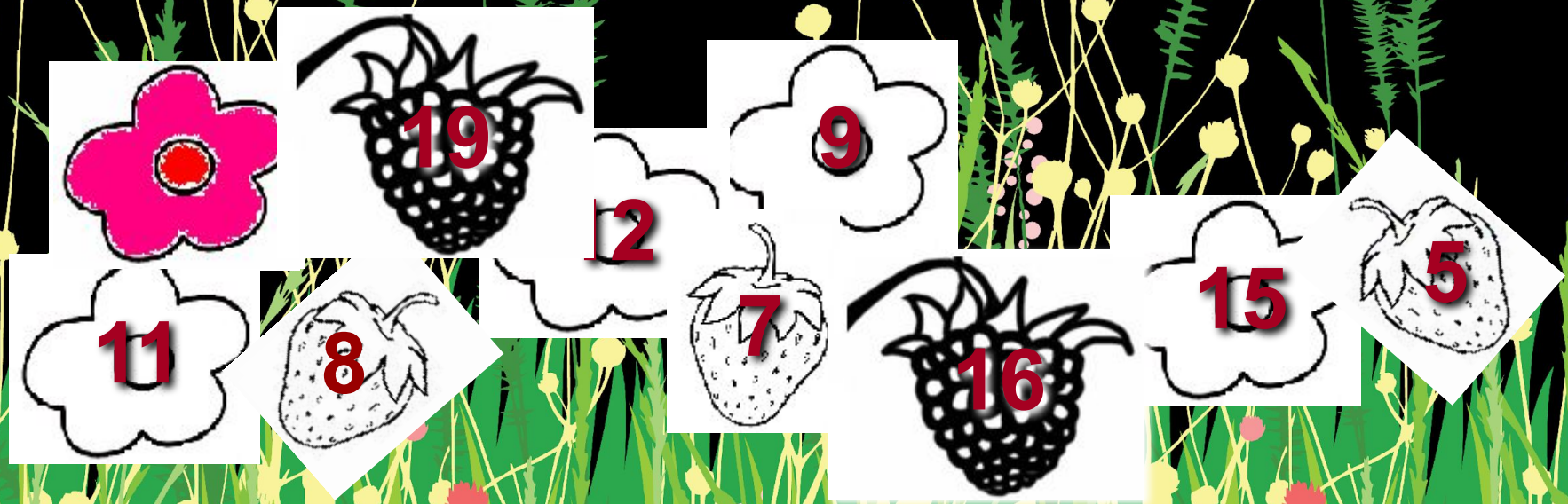

Закрась красным цветом рисунки с однозначными числами, а синим – с двузначными.

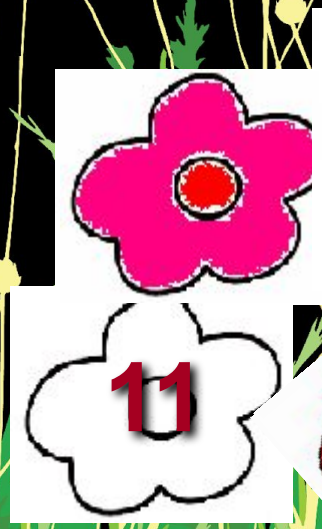

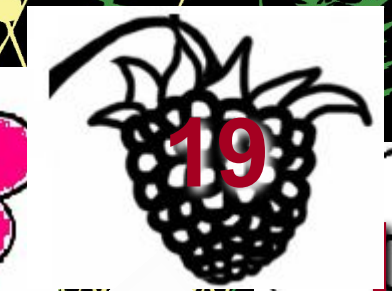

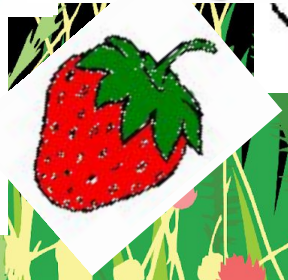

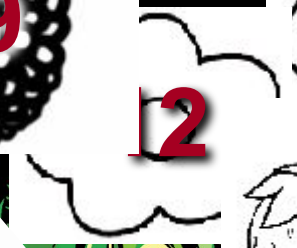

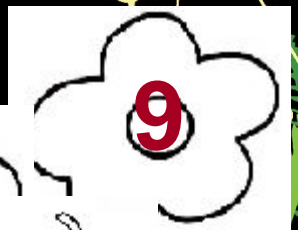

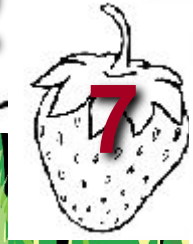

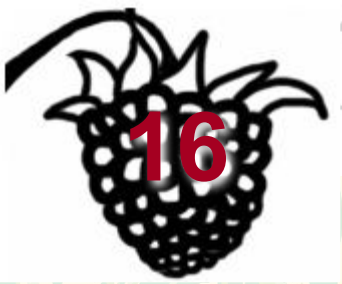

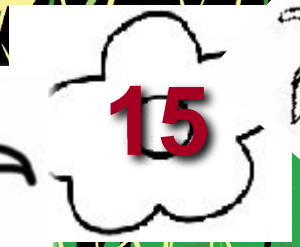

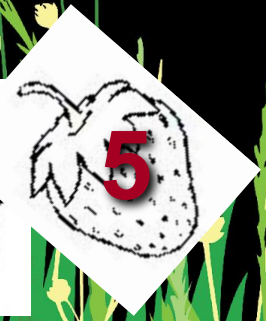

Закрась красным цветом рисунки с однозначными числами, а синим – с двузначными.

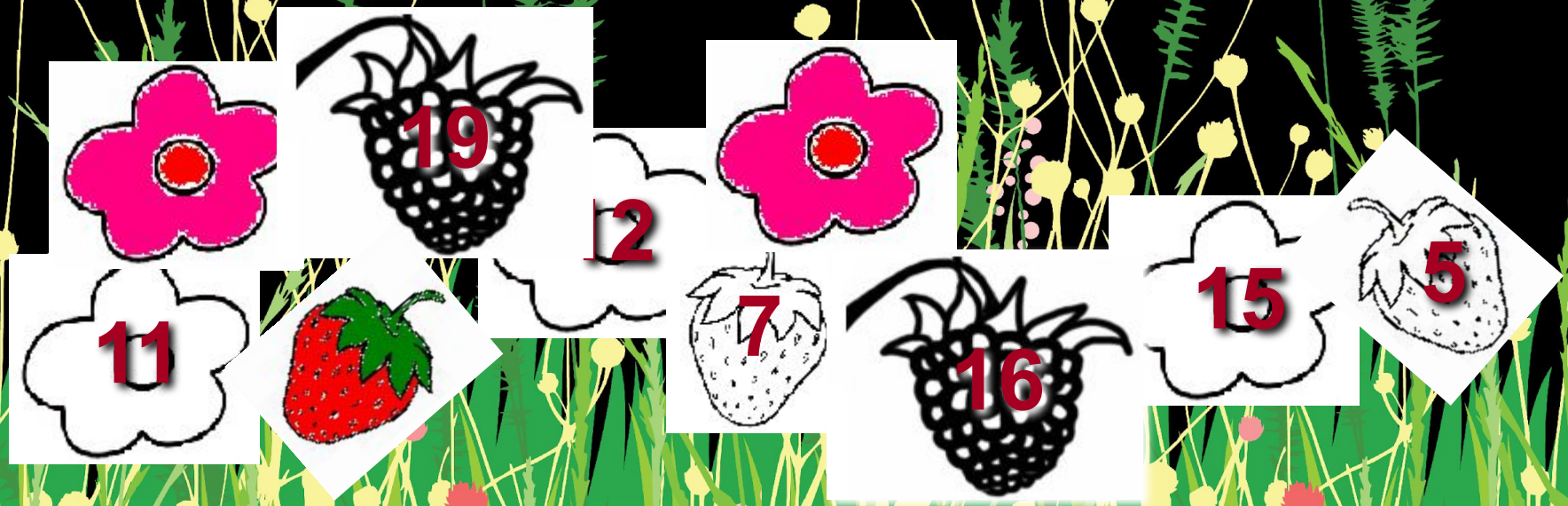

Закрась красным цветом рисунки с однозначными числами, а синим – с двузначными.

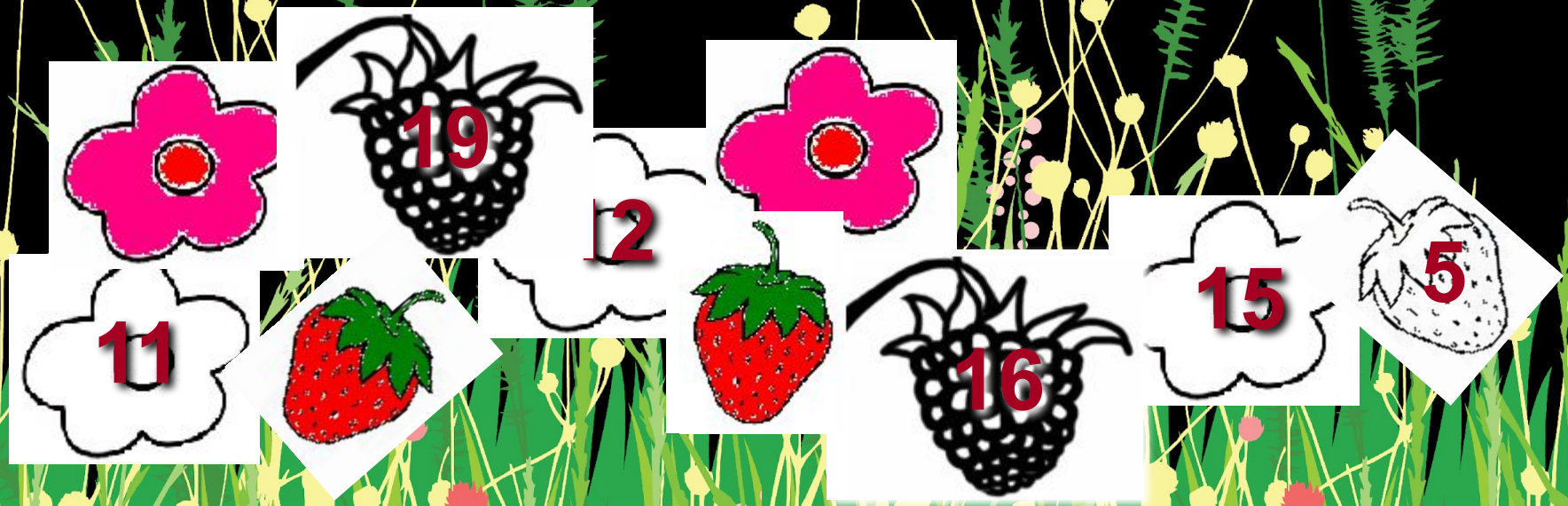

Закрась красным цветом рисунки с однозначными числами, а синим – с двузначными.

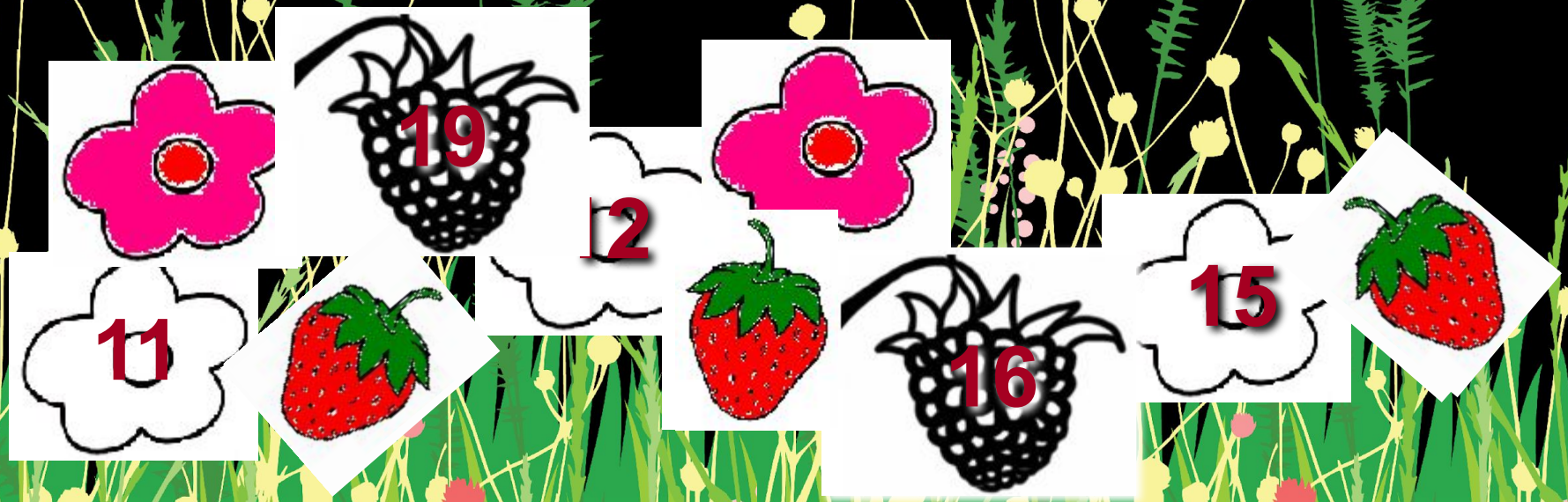

Закрась красным цветом рисунки с однозначными числами, а синим – с двузначными.

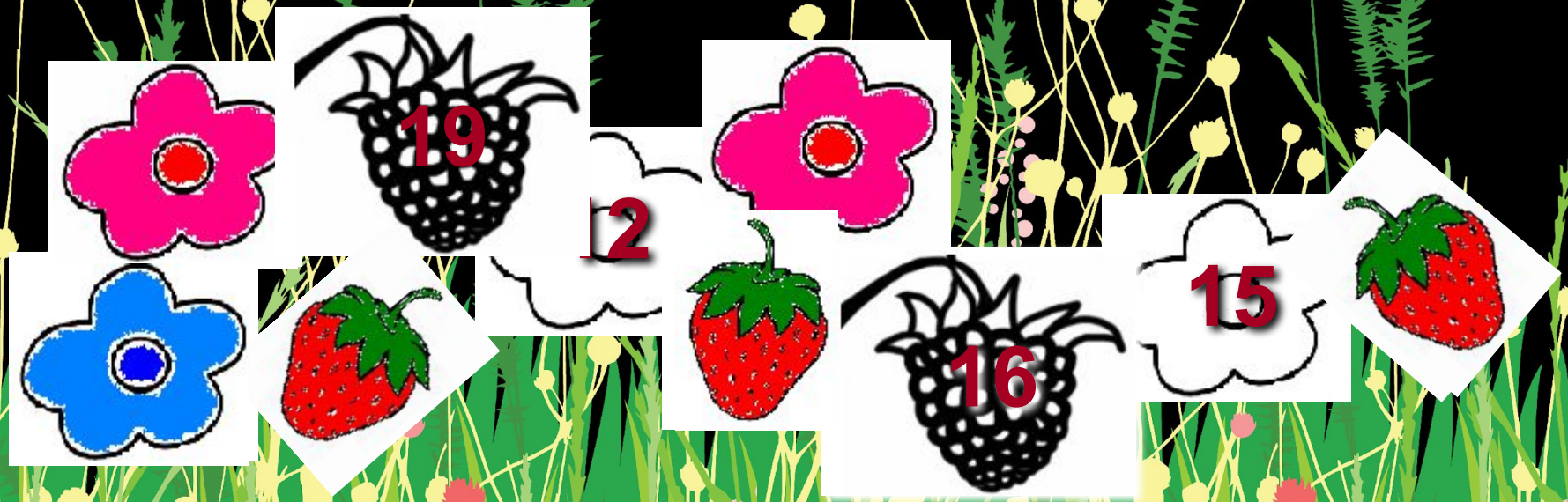

Закрась красным цветом рисунки с однозначными числами, а синим – с двузначными.

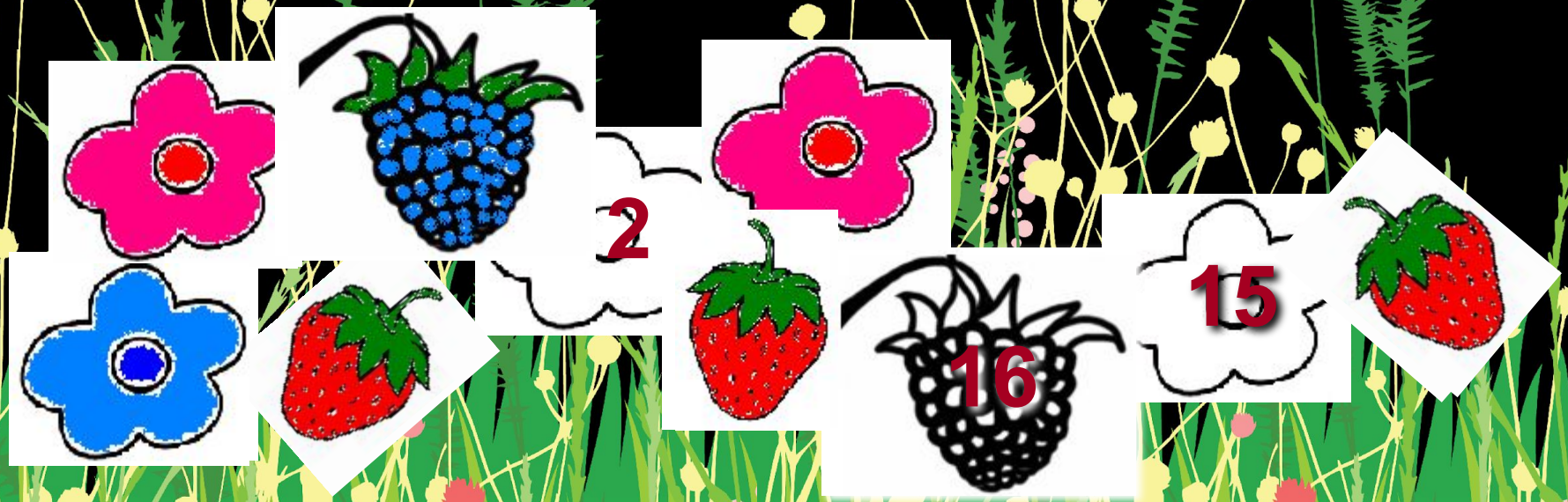

Закрась красным цветом рисунки с однозначными числами, а синим – с двузначными.

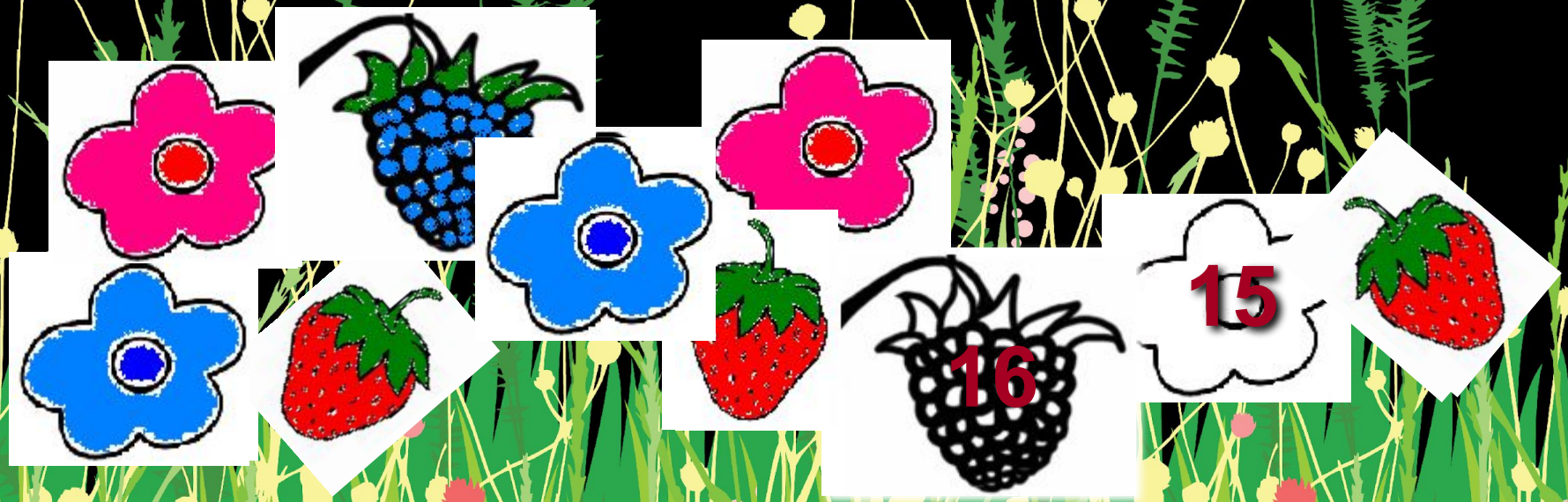

Закрась красным цветом рисунки с однозначными числами, а синим – с двузначными.

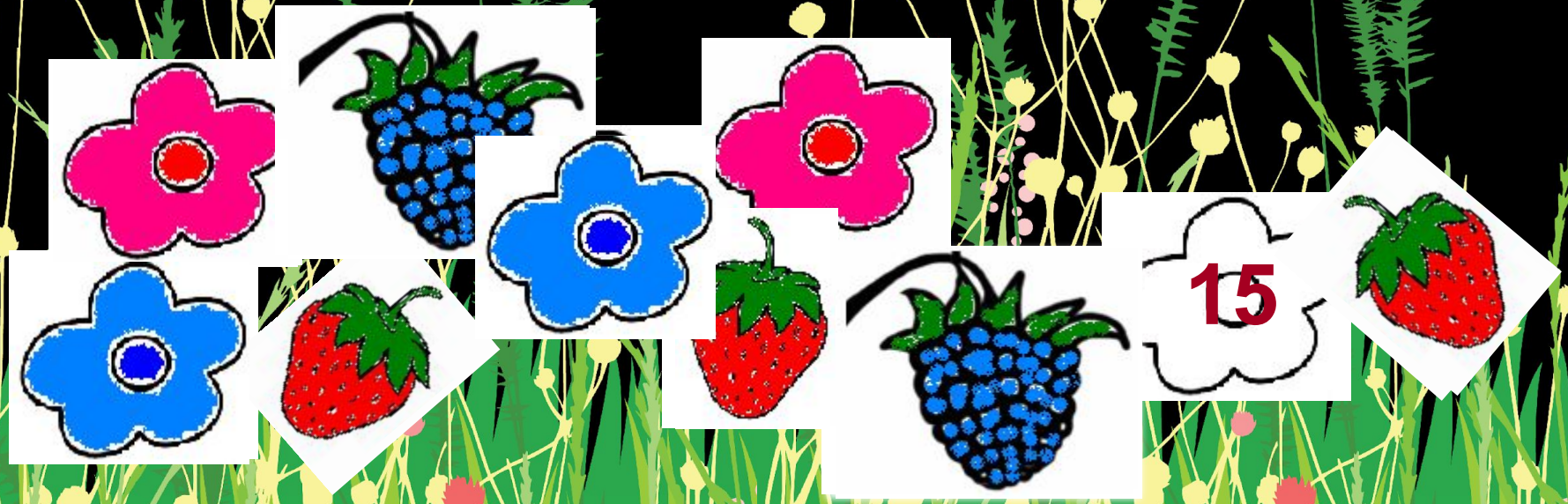

Закрась красным цветом рисунки с однозначными числами, а синим – с двузначными.

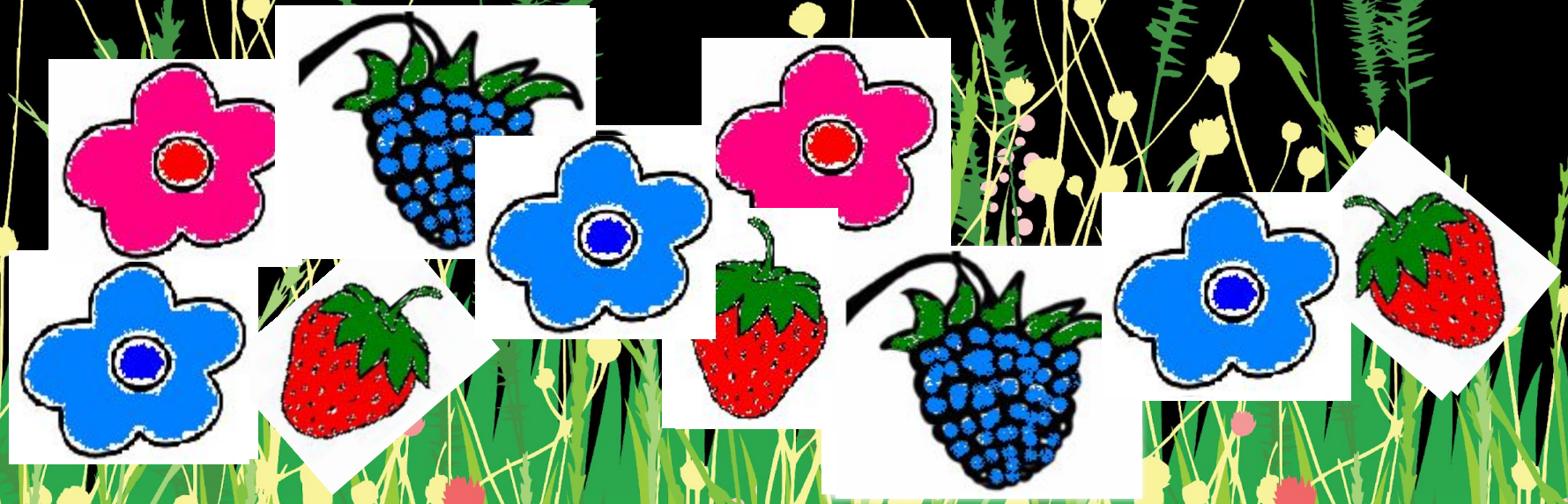

Запиши пропущенные числа.

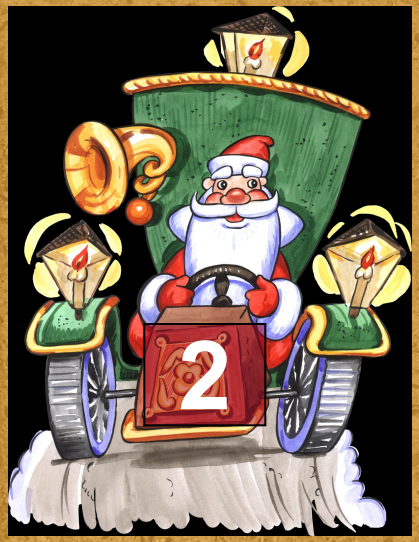

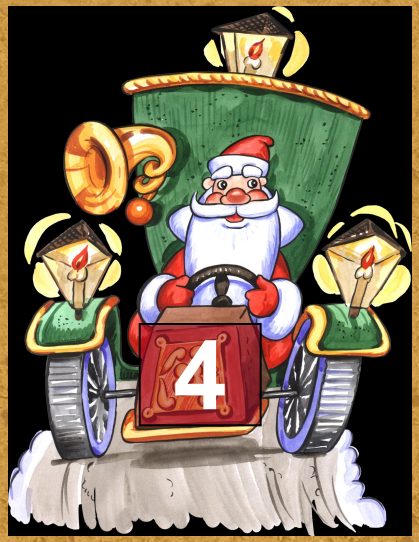

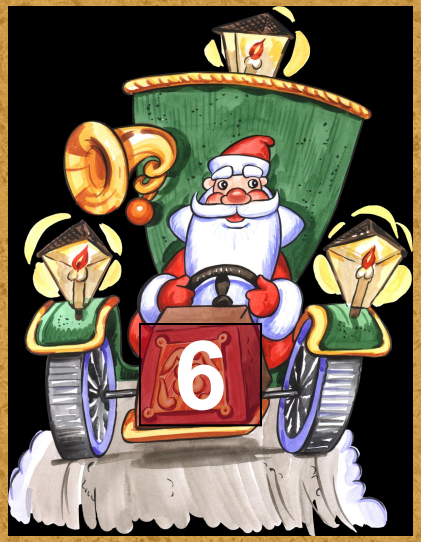

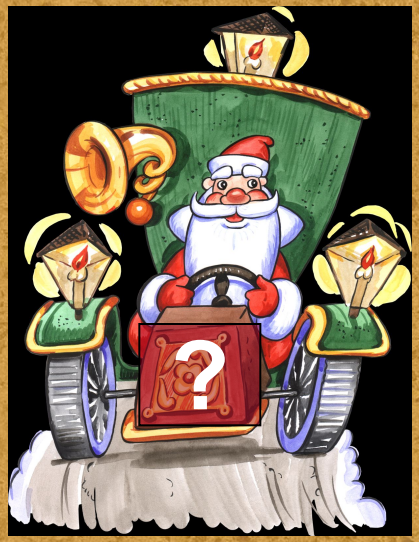

1 2 3 4 5 6 7 8 9 10

Запиши пропущенные числа.

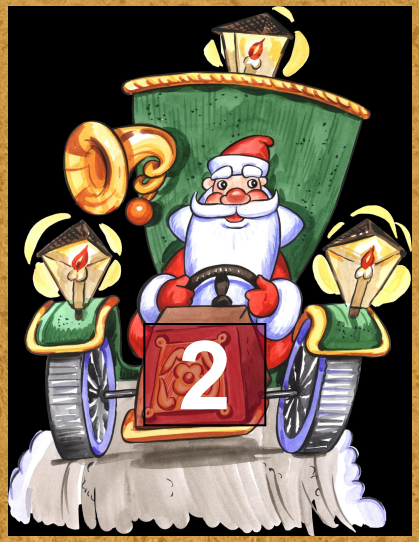

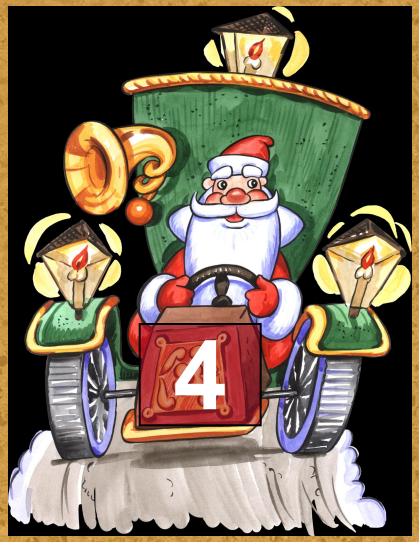

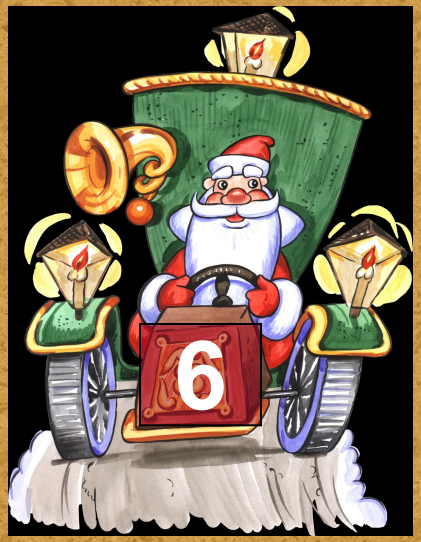

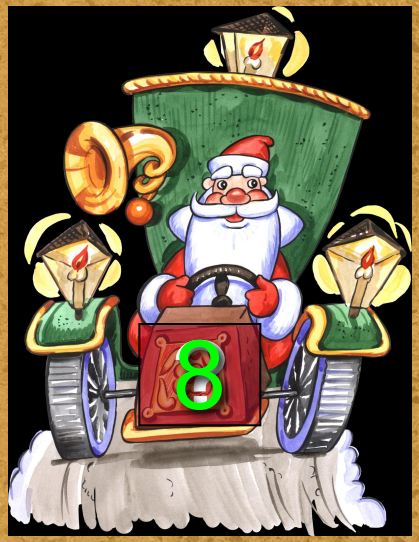

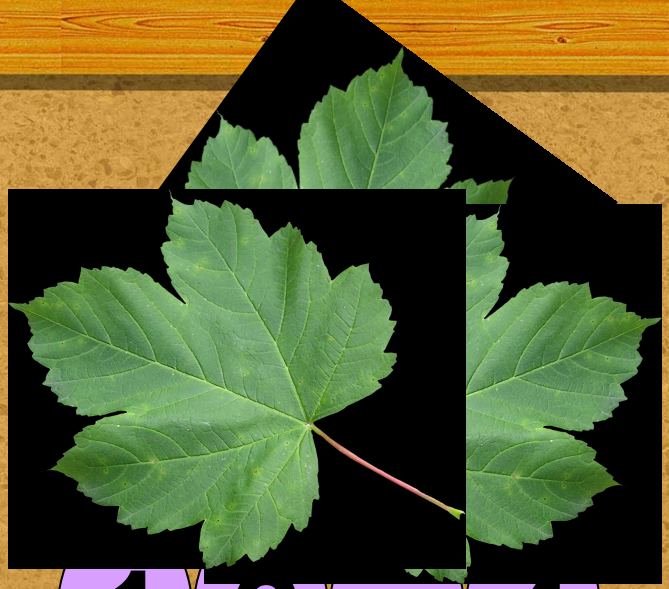

1 2 4

5 7

8

1
0

1 2 3 4 5 6 7 8 9 10 11 12

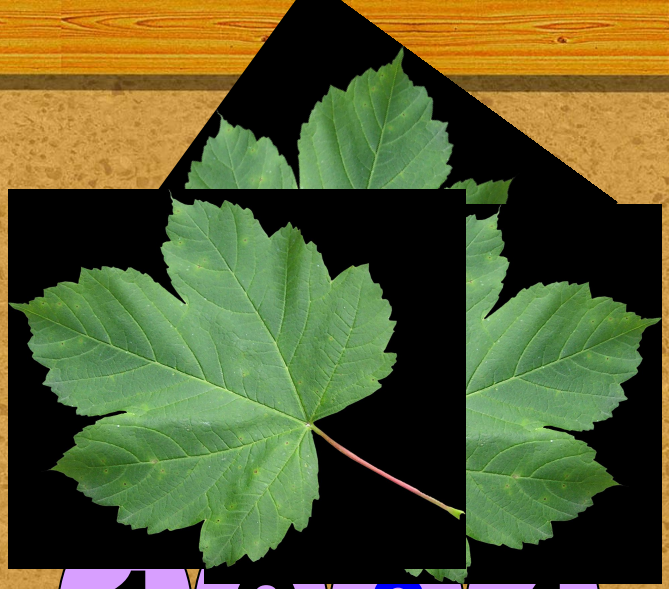

1 2 3 4

5 7

8

10

1 2 3 4 5 6 7 8 9 10 11 12

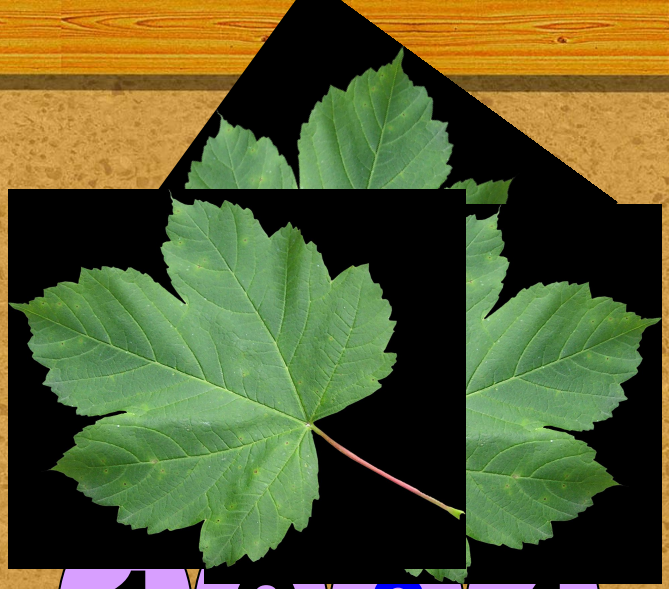

1 2 3 4

5 6 7

8

10

1 2 3 4 5 6 7 8 9 10 11 12

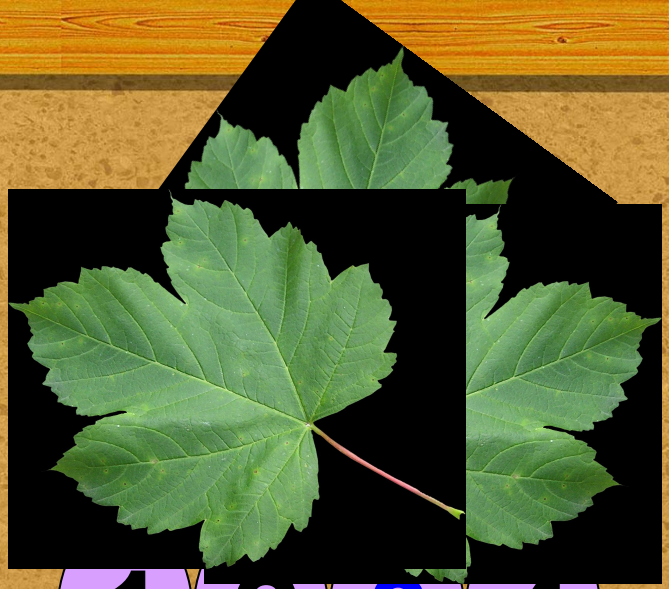

1 2 3 4

5 6 7

8 9

10

1 2 3 4 5 6 7 8 9 10 11 12

Назови и покажи числа по порядку.

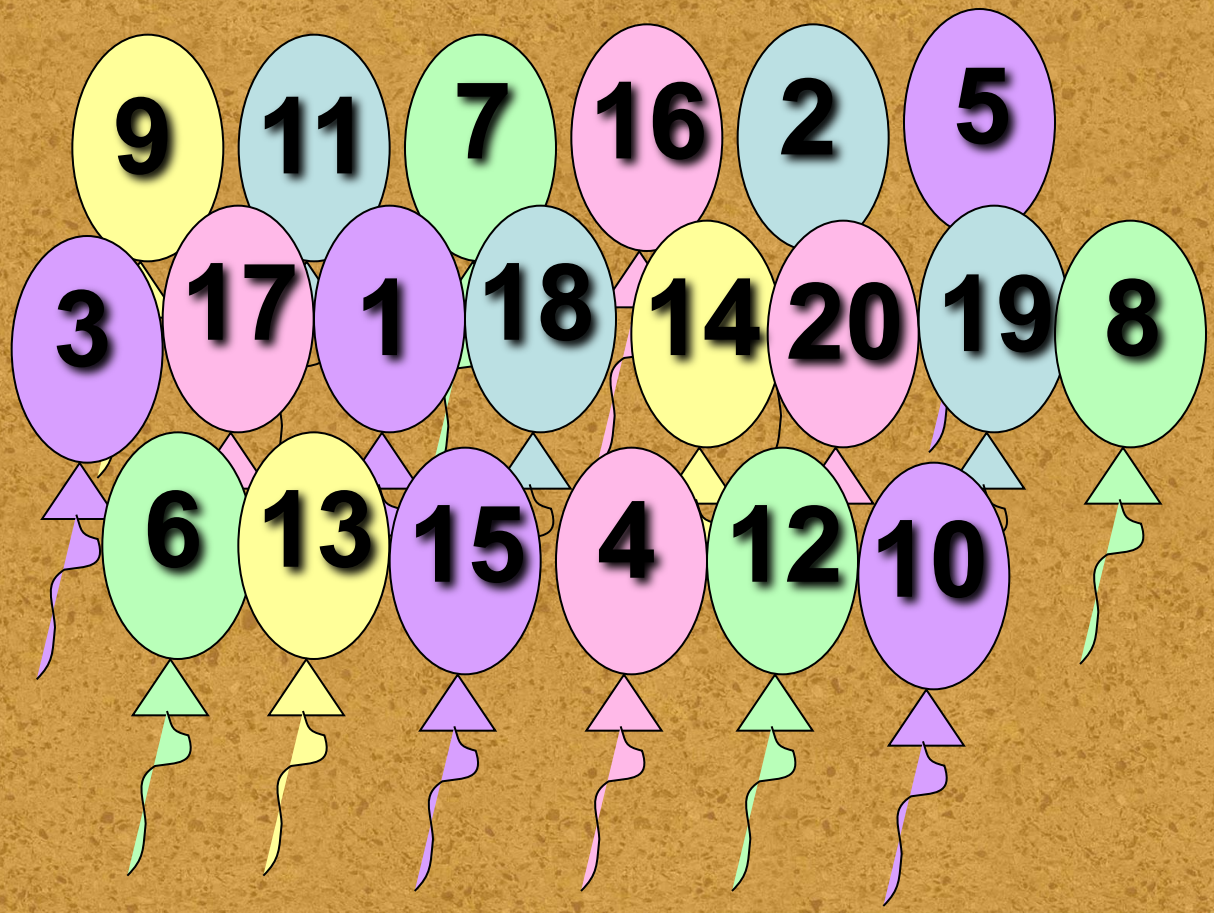

Назови и покажи числа по порядку.

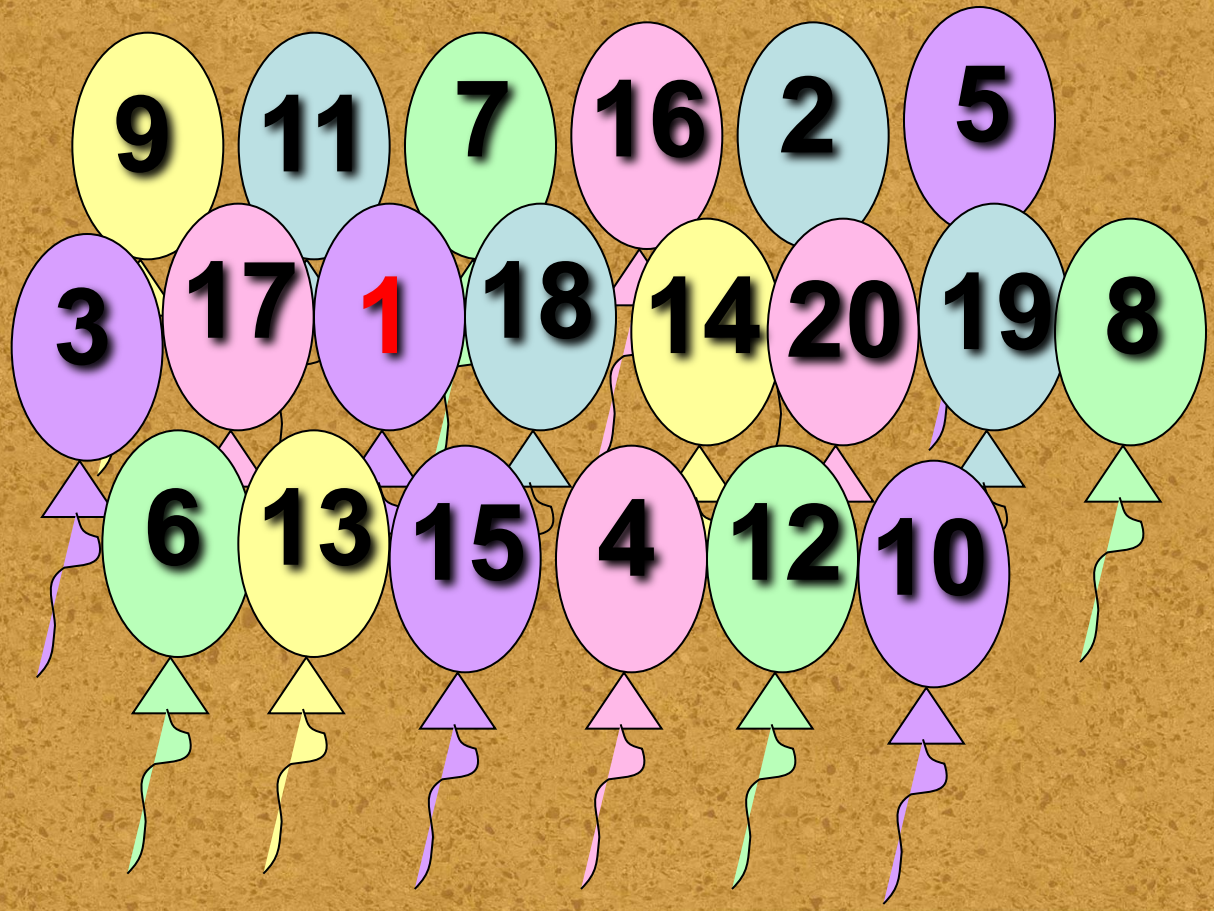

Назови и покажи числа по порядку.

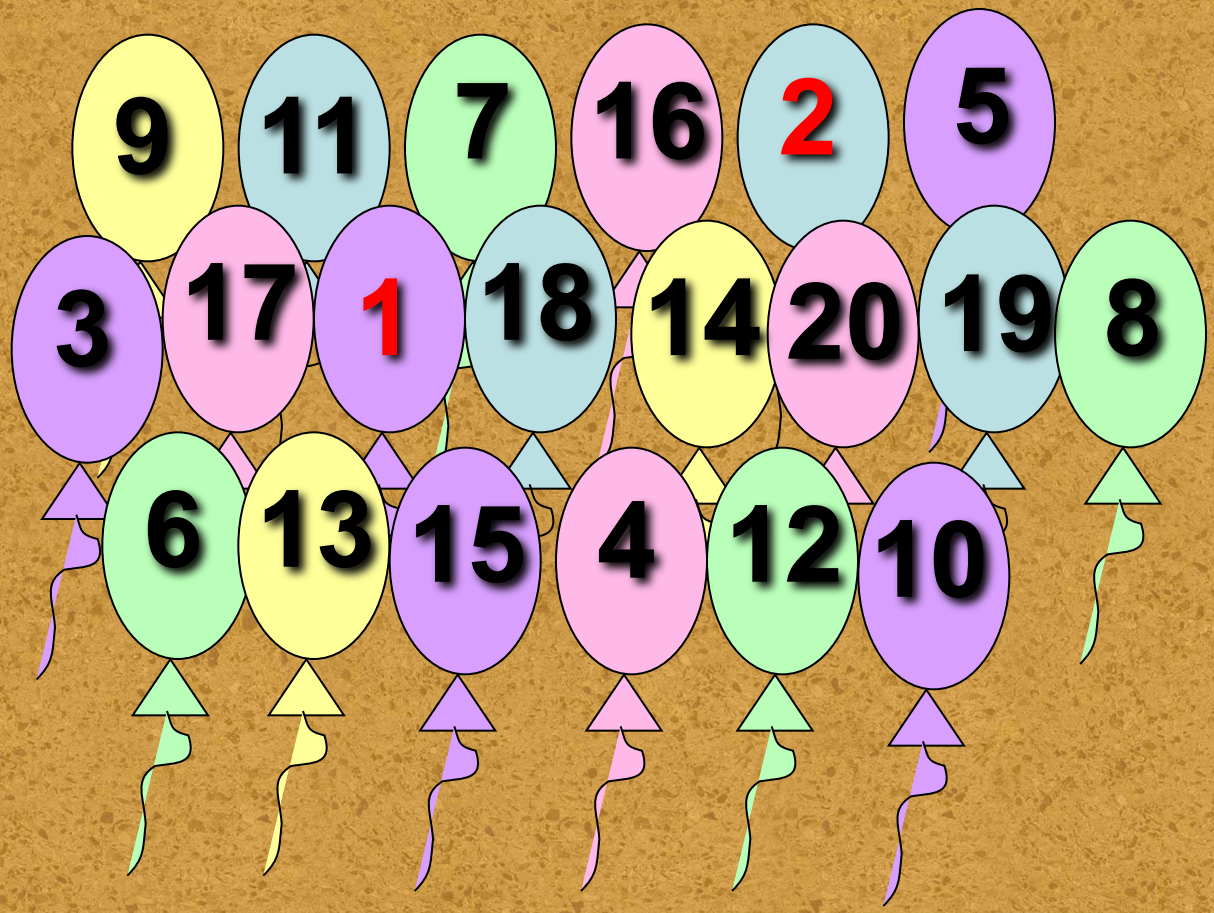

Назови и покажи числа по порядку.

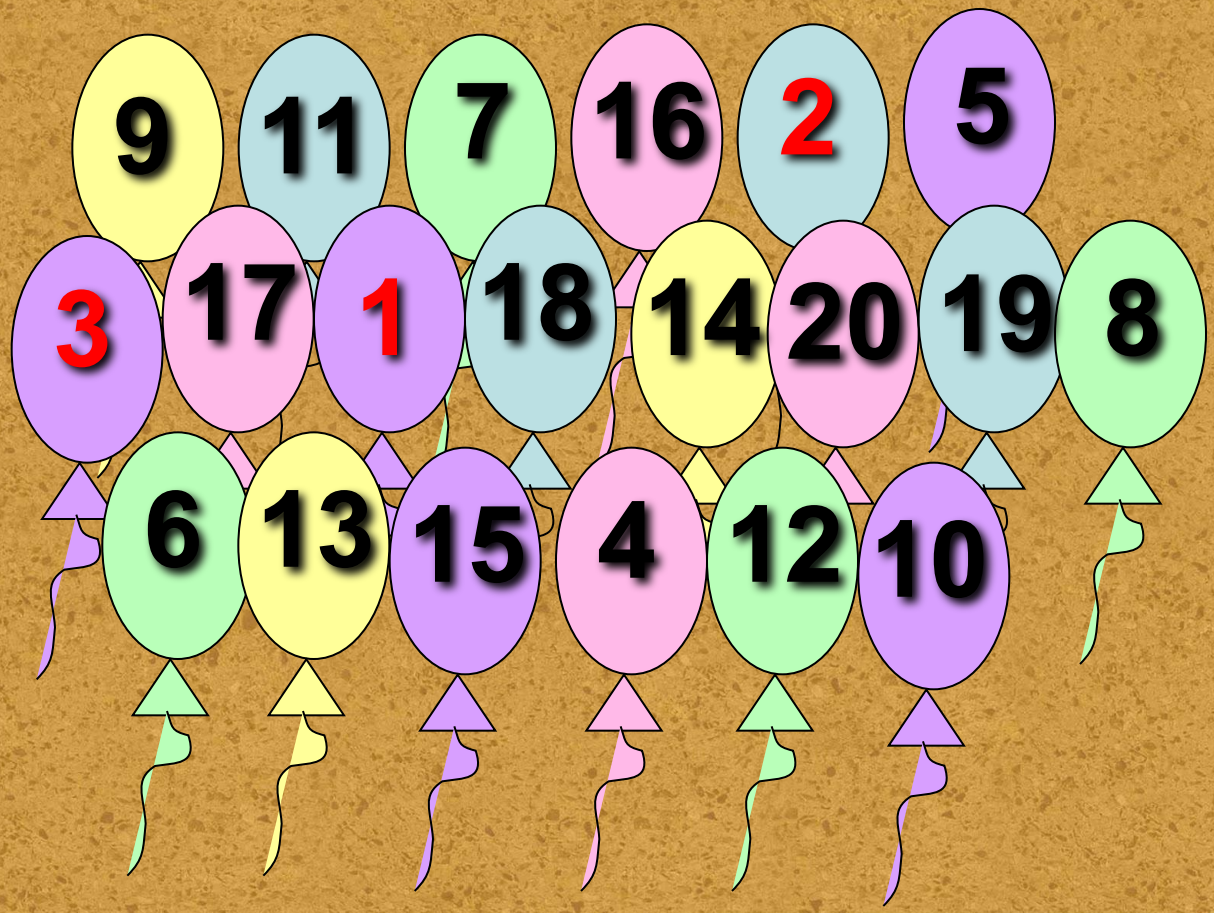

Назови и покажи числа по порядку.

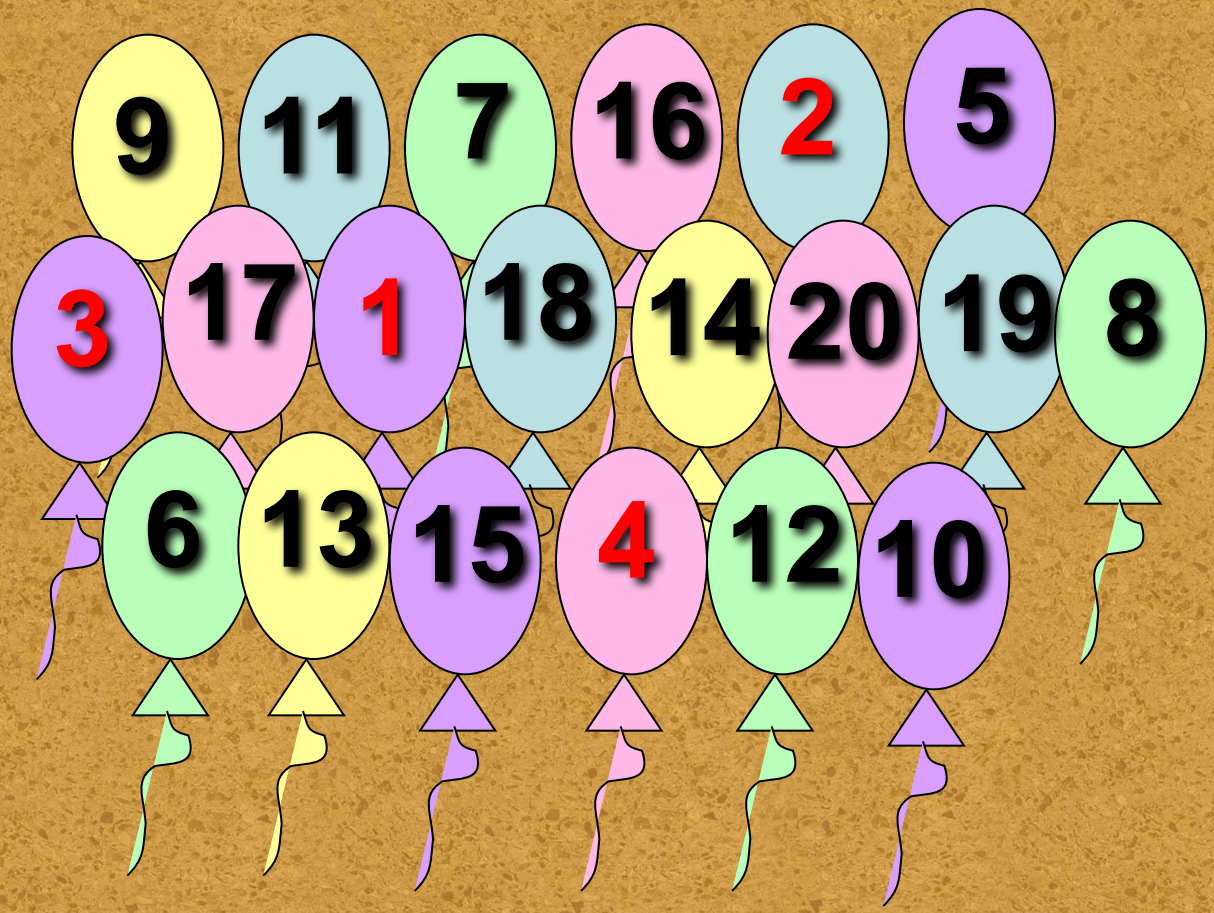

Назови и покажи числа по порядку.

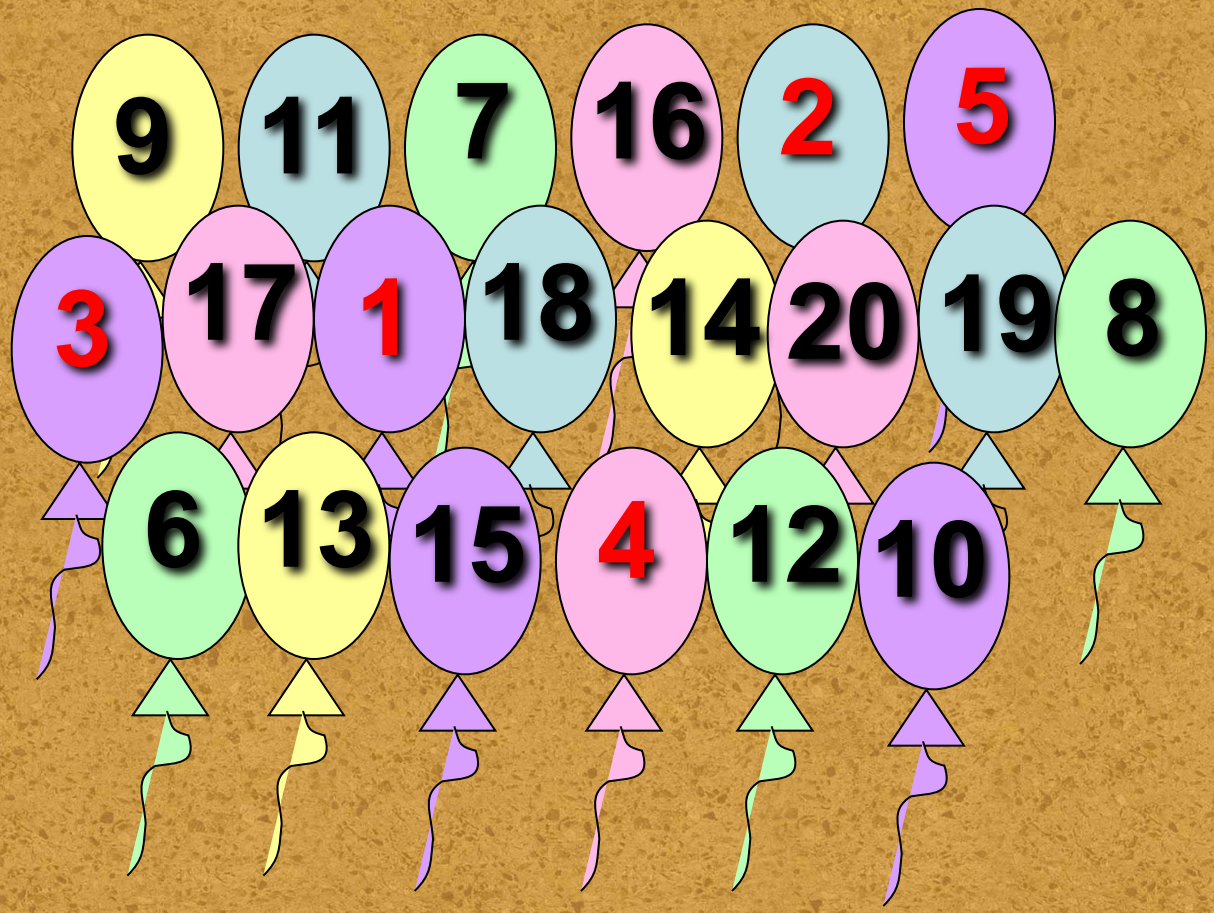

Назови и покажи числа по порядку.

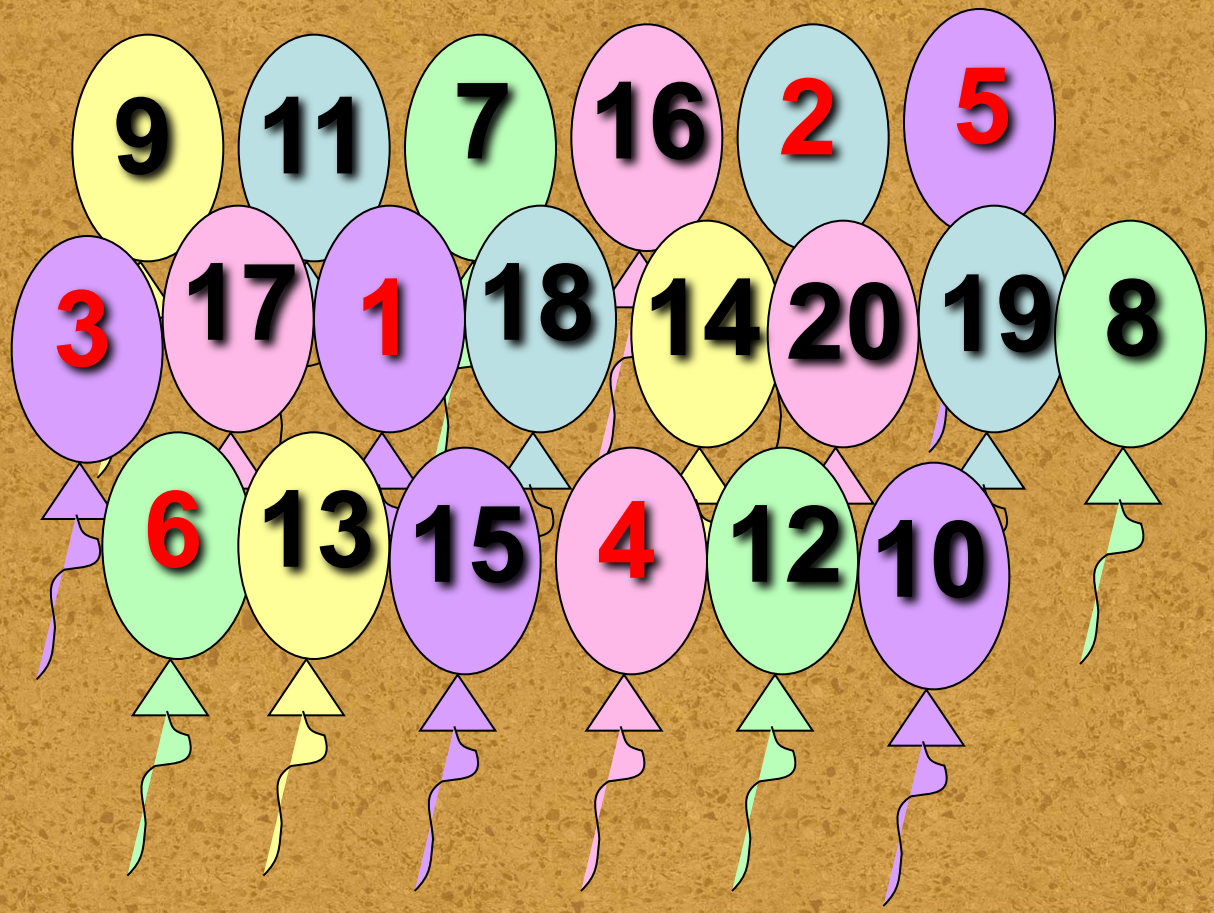

Назови и покажи числа по порядку.

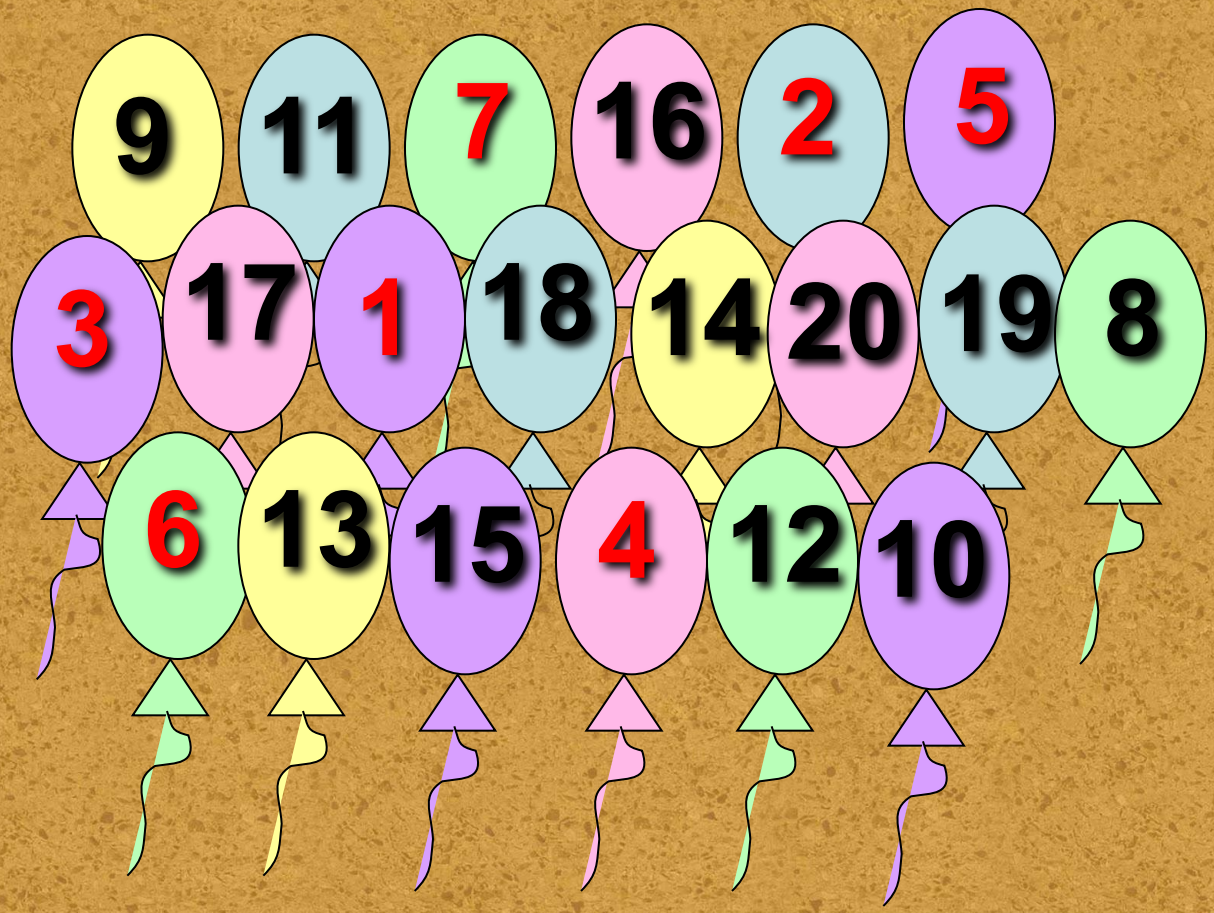

Назови и покажи числа по порядку.

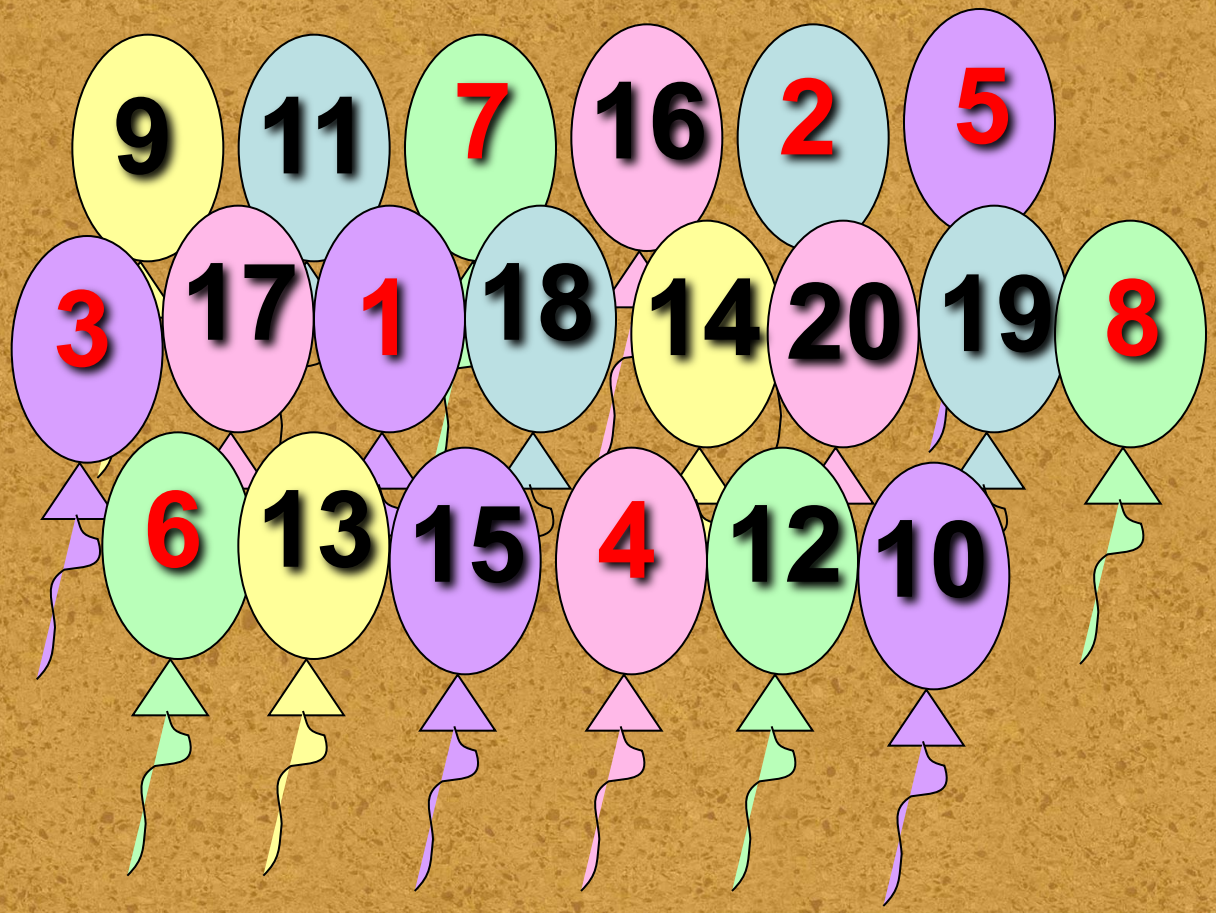

Назови и покажи числа по порядку.

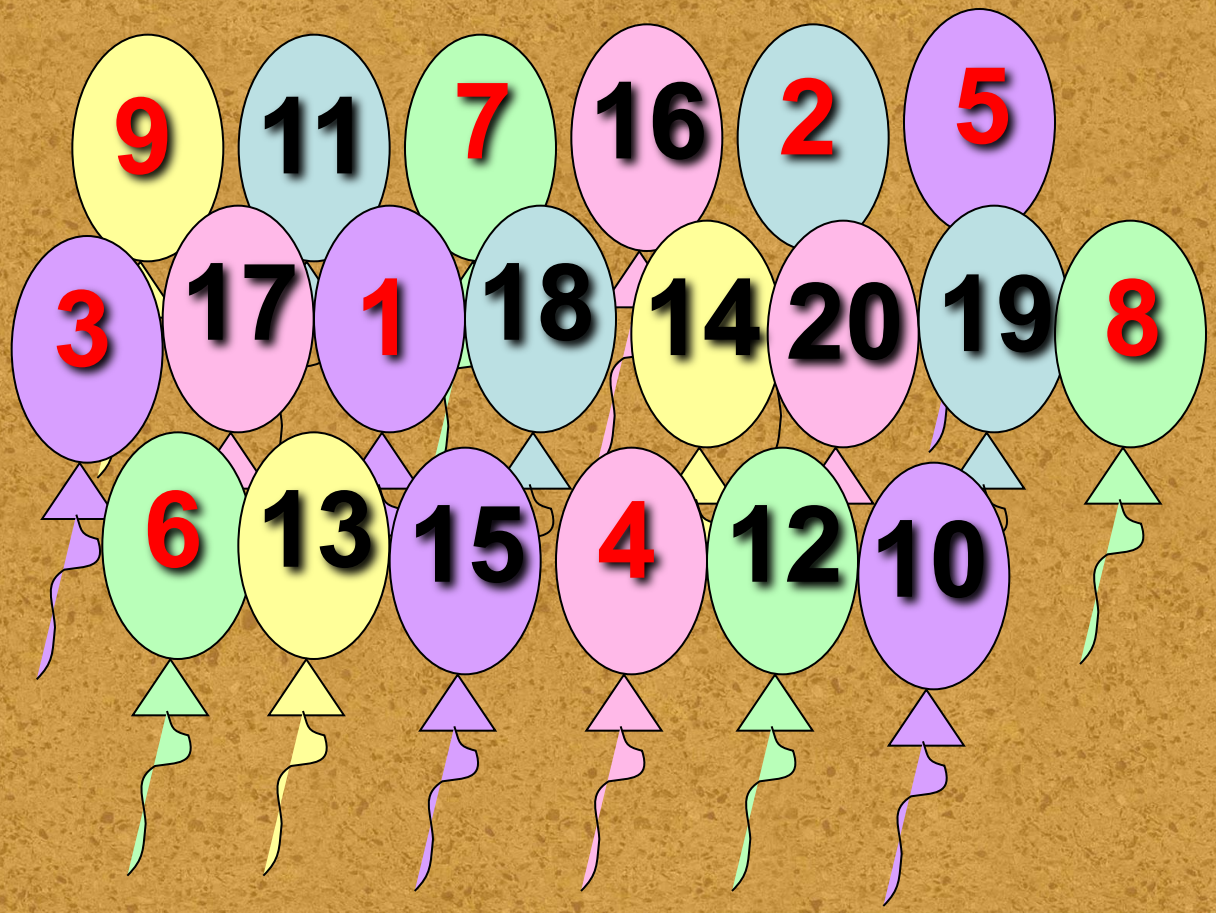

Назови и покажи числа по порядку.

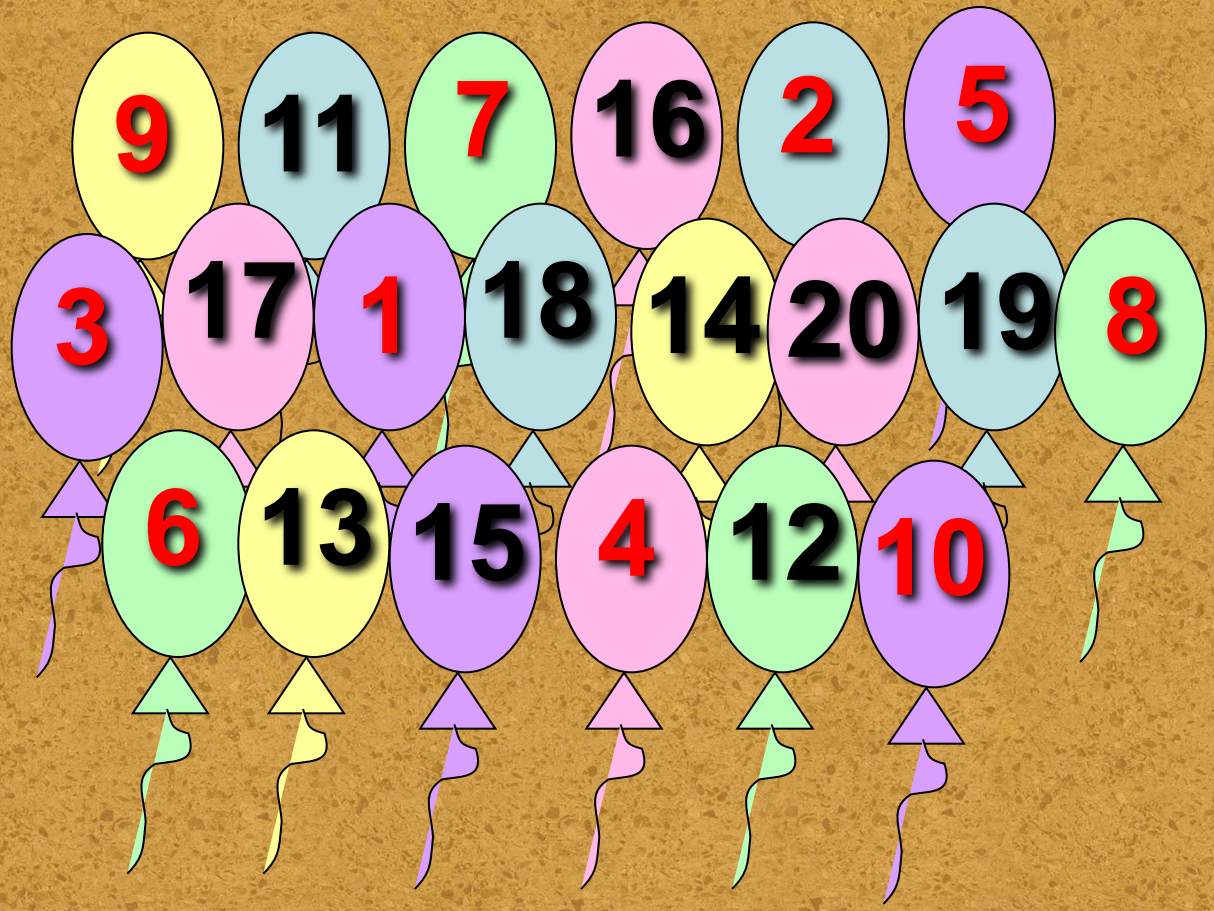

Назови и покажи числа по порядку.

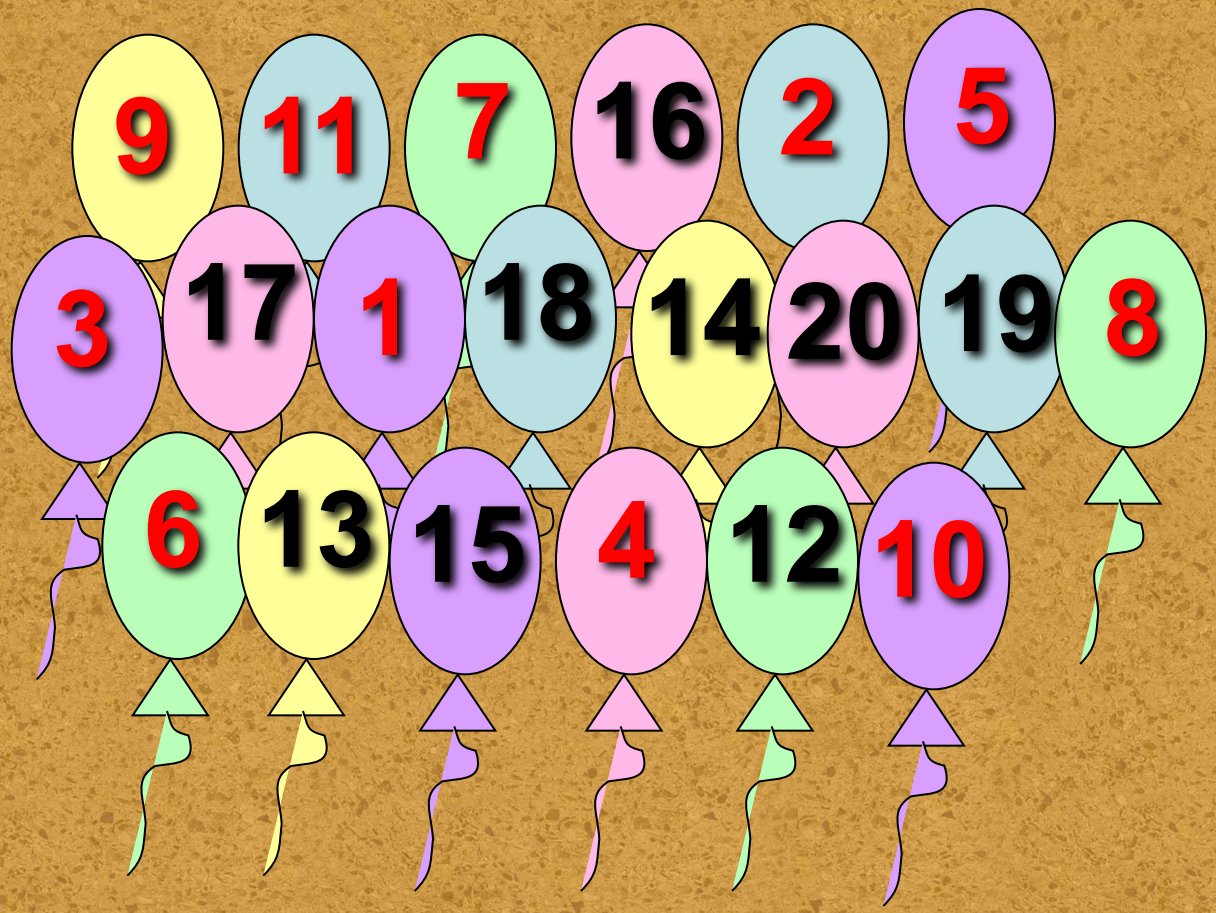

Назови и покажи числа по порядку.

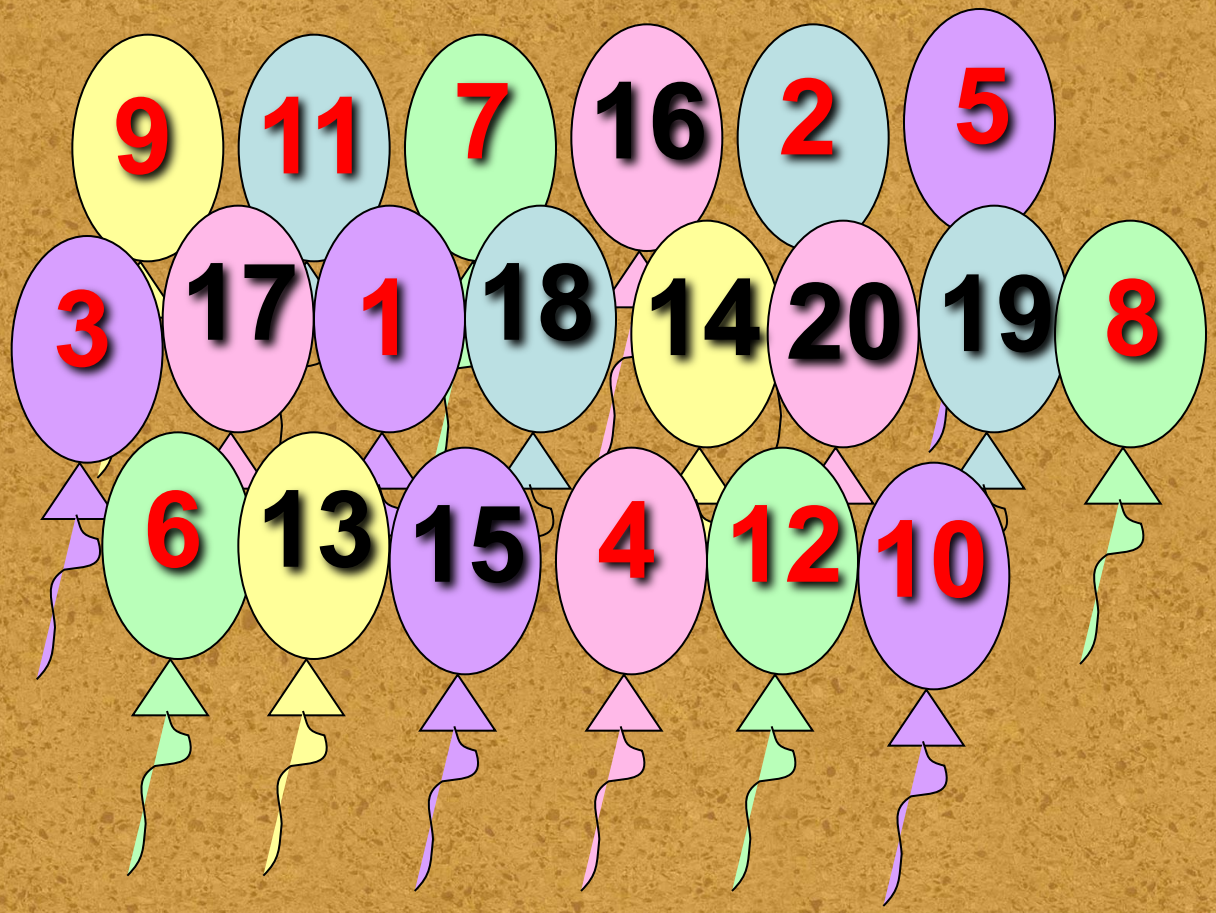

Назови и покажи числа по порядку.

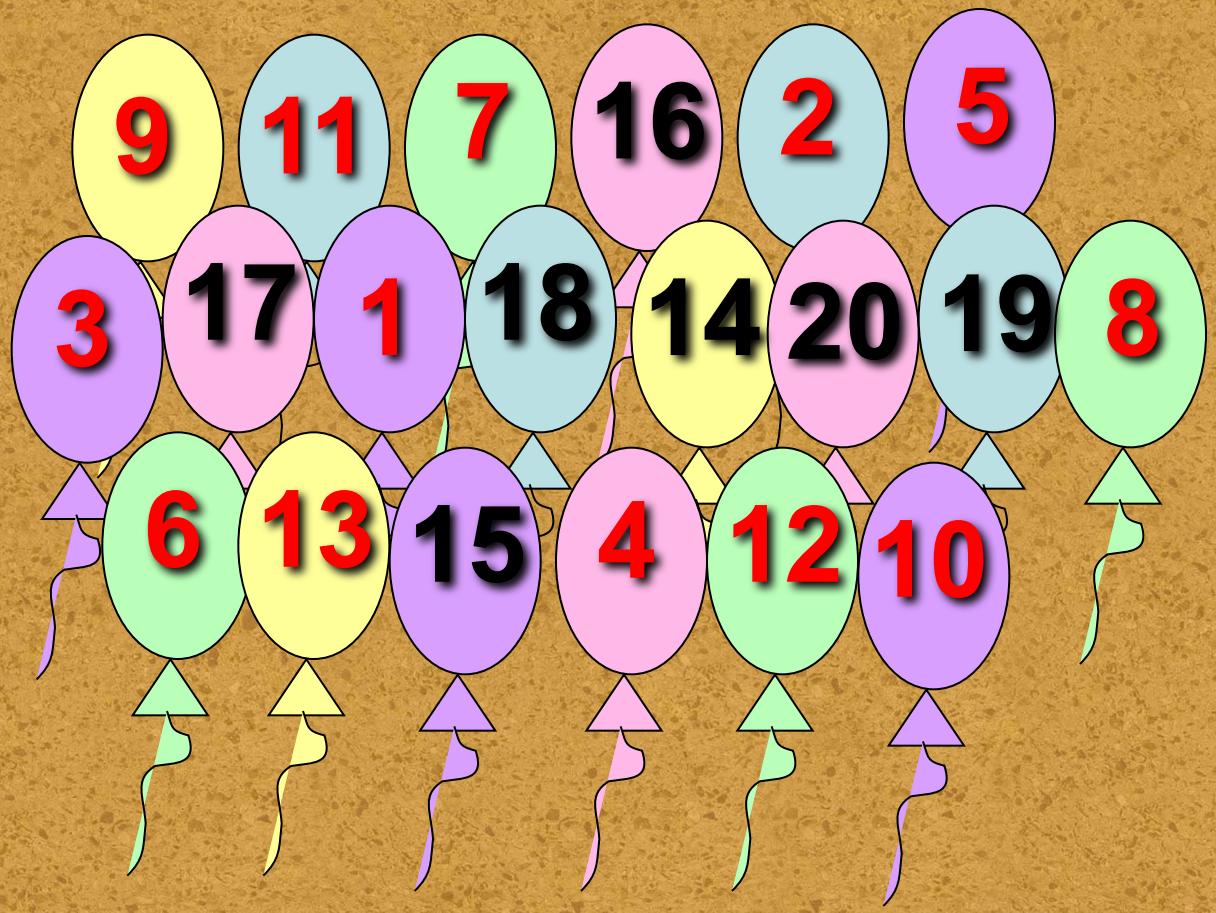

Назови и покажи числа по порядку.

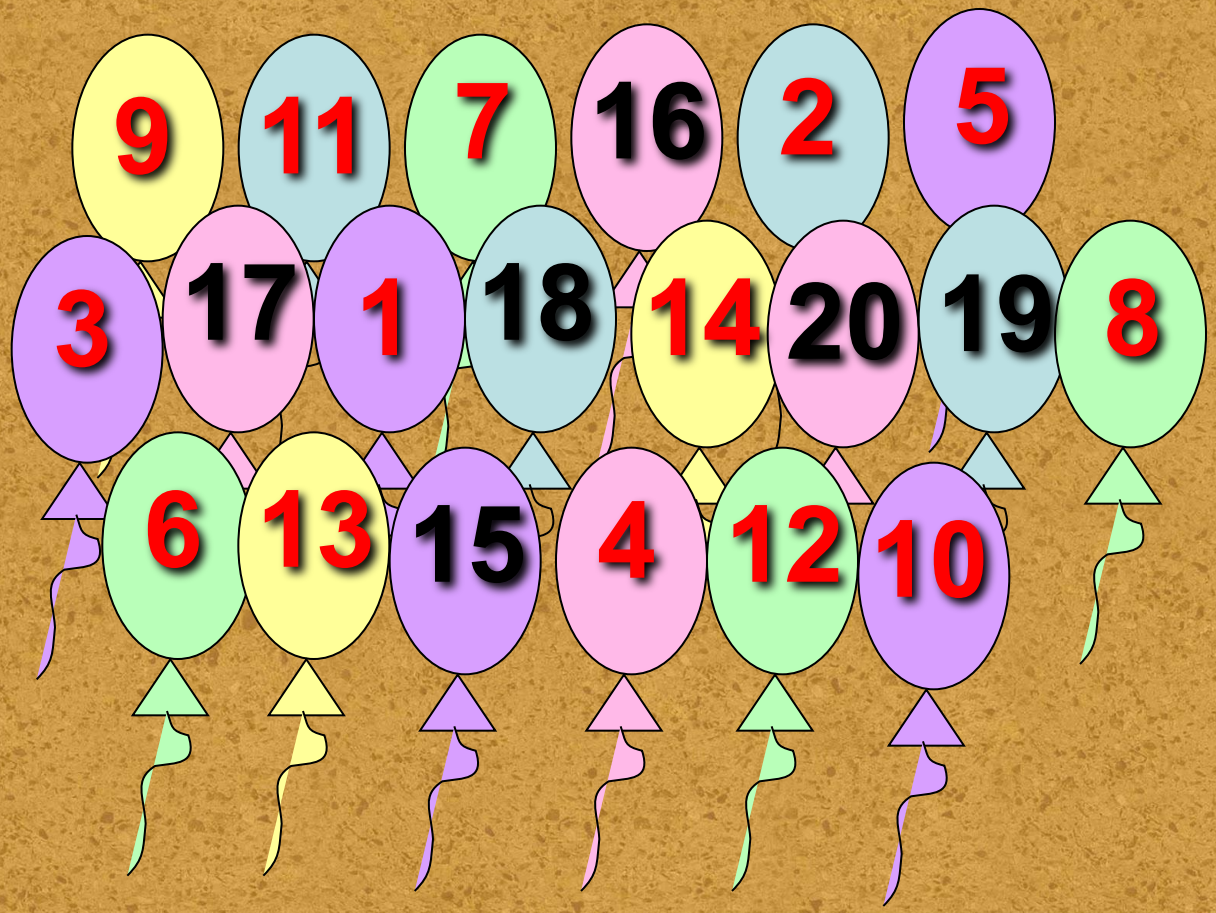

Назови и покажи числа по порядку.

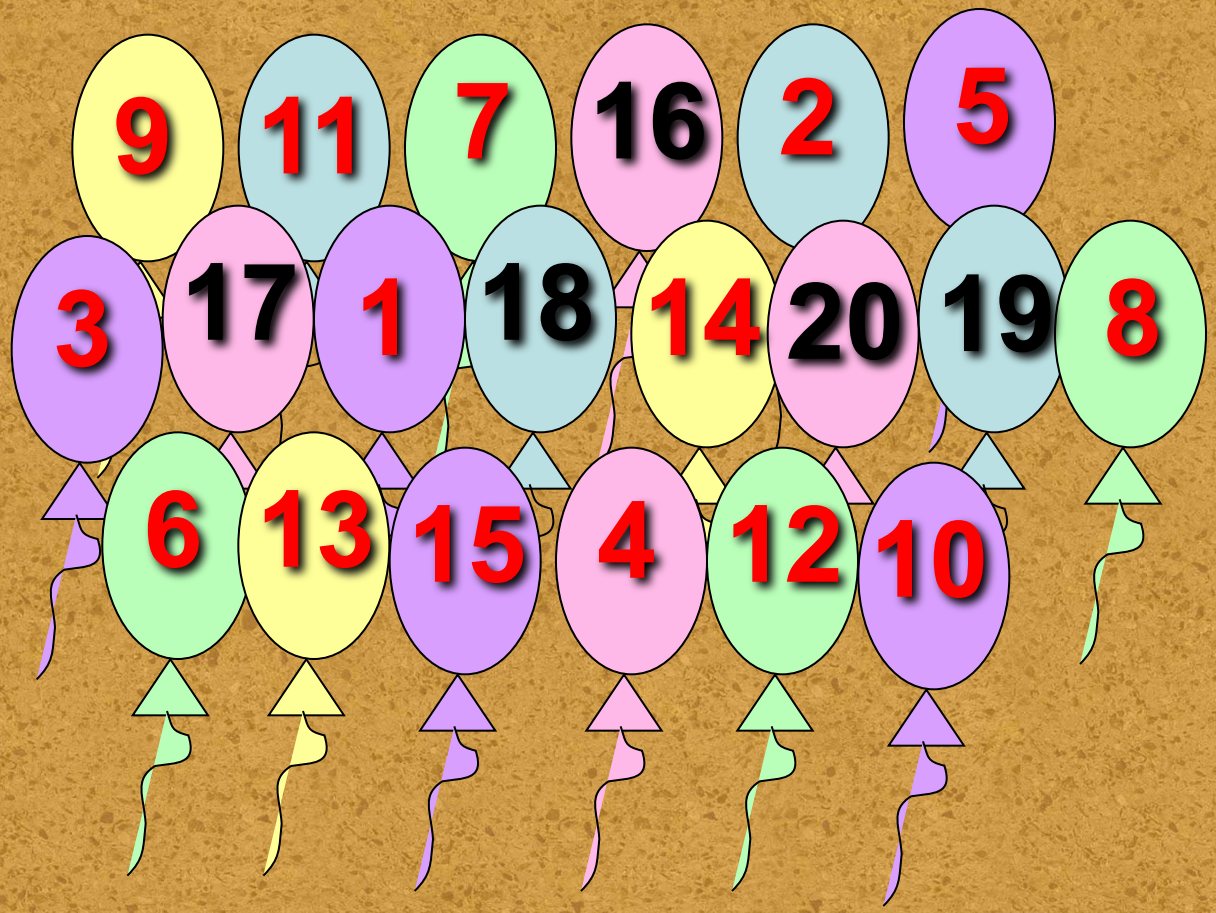

Назови и покажи числа по порядку.

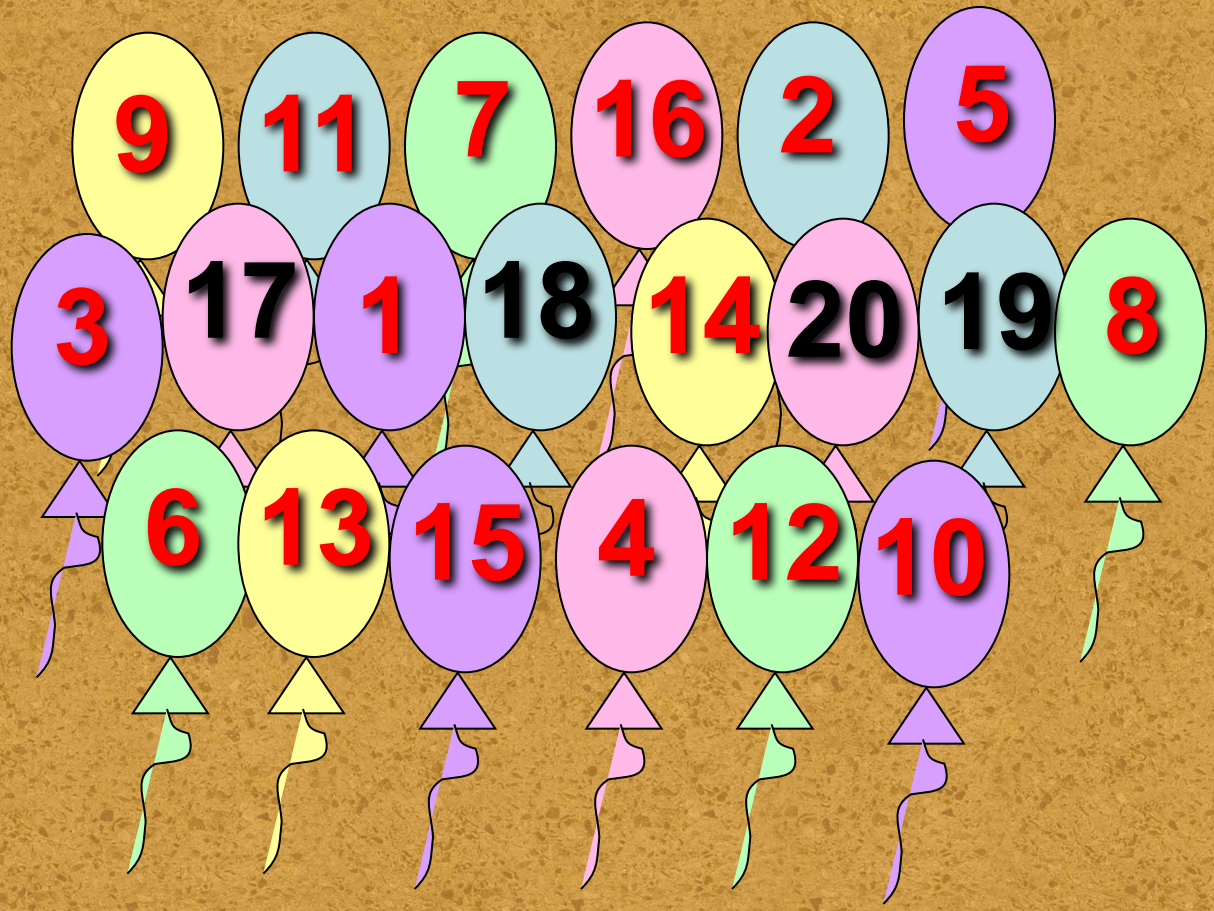

Назови и покажи числа по порядку.

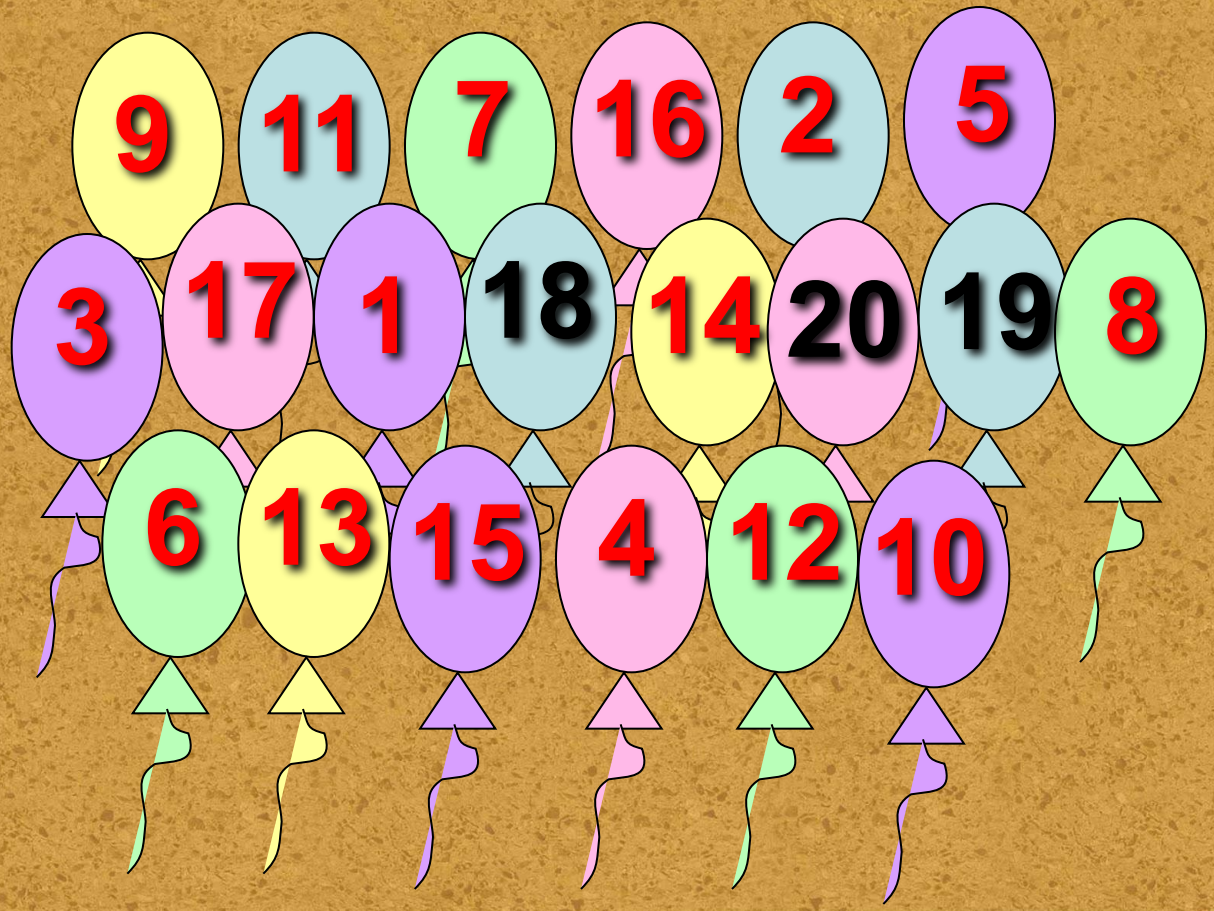

Назови и покажи числа по порядку.

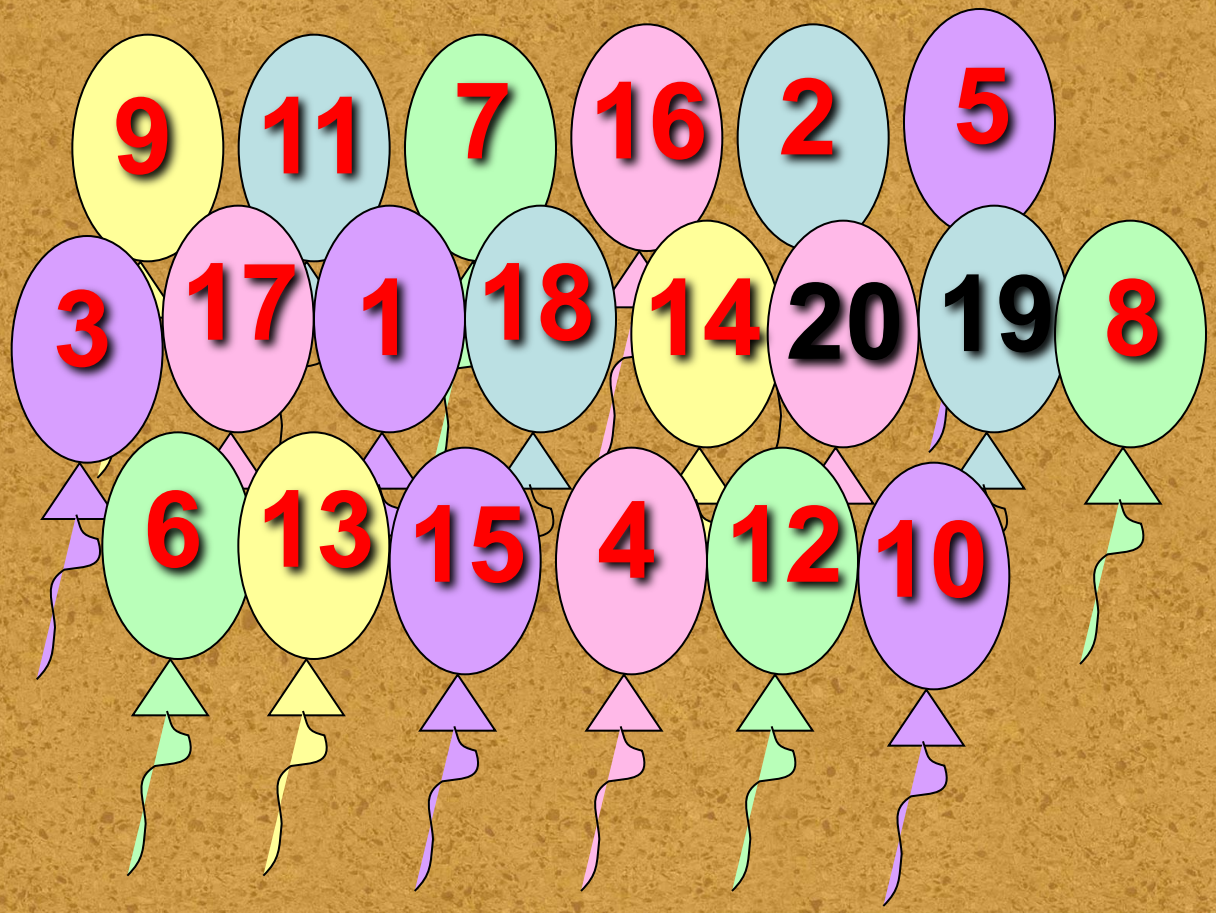

Назови и покажи числа по порядку.

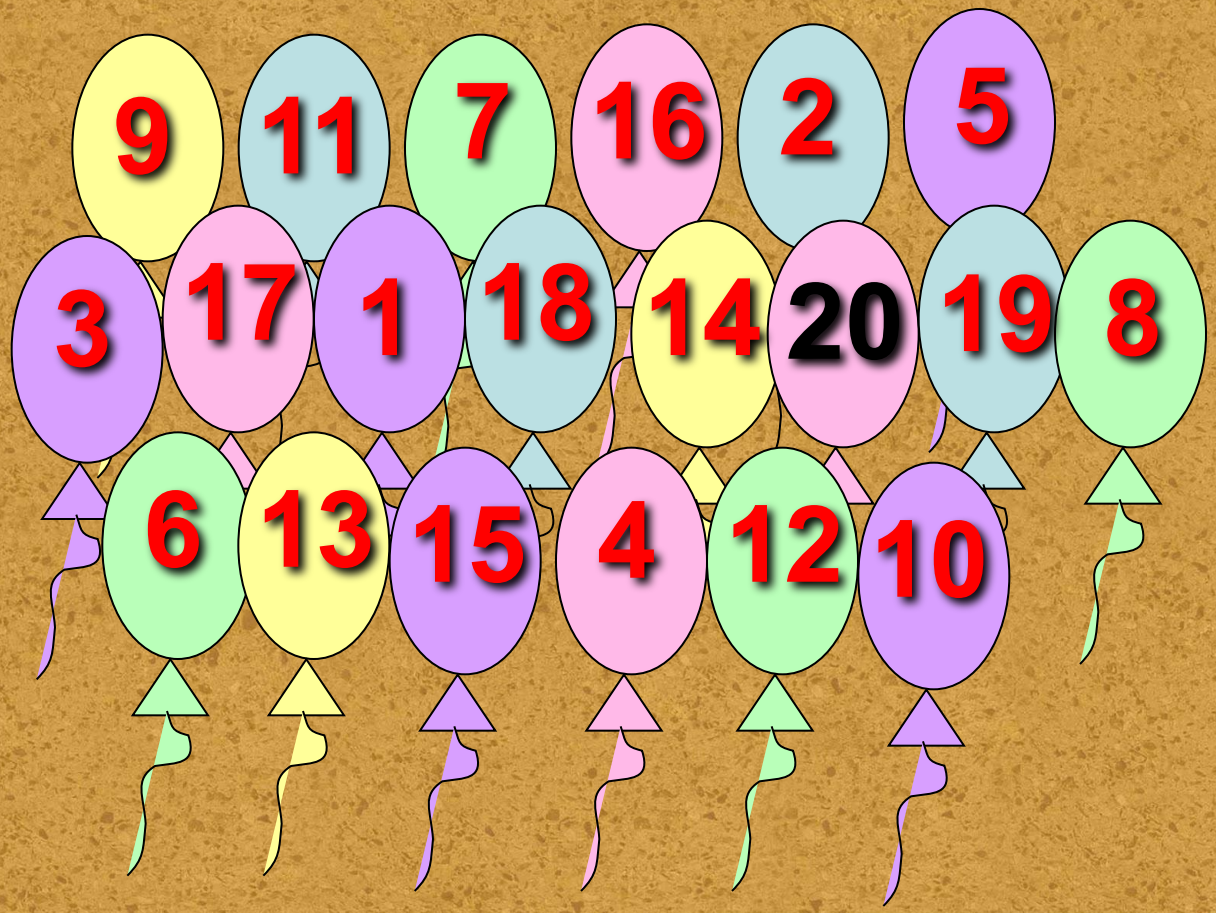

Назови и покажи числа по порядку.

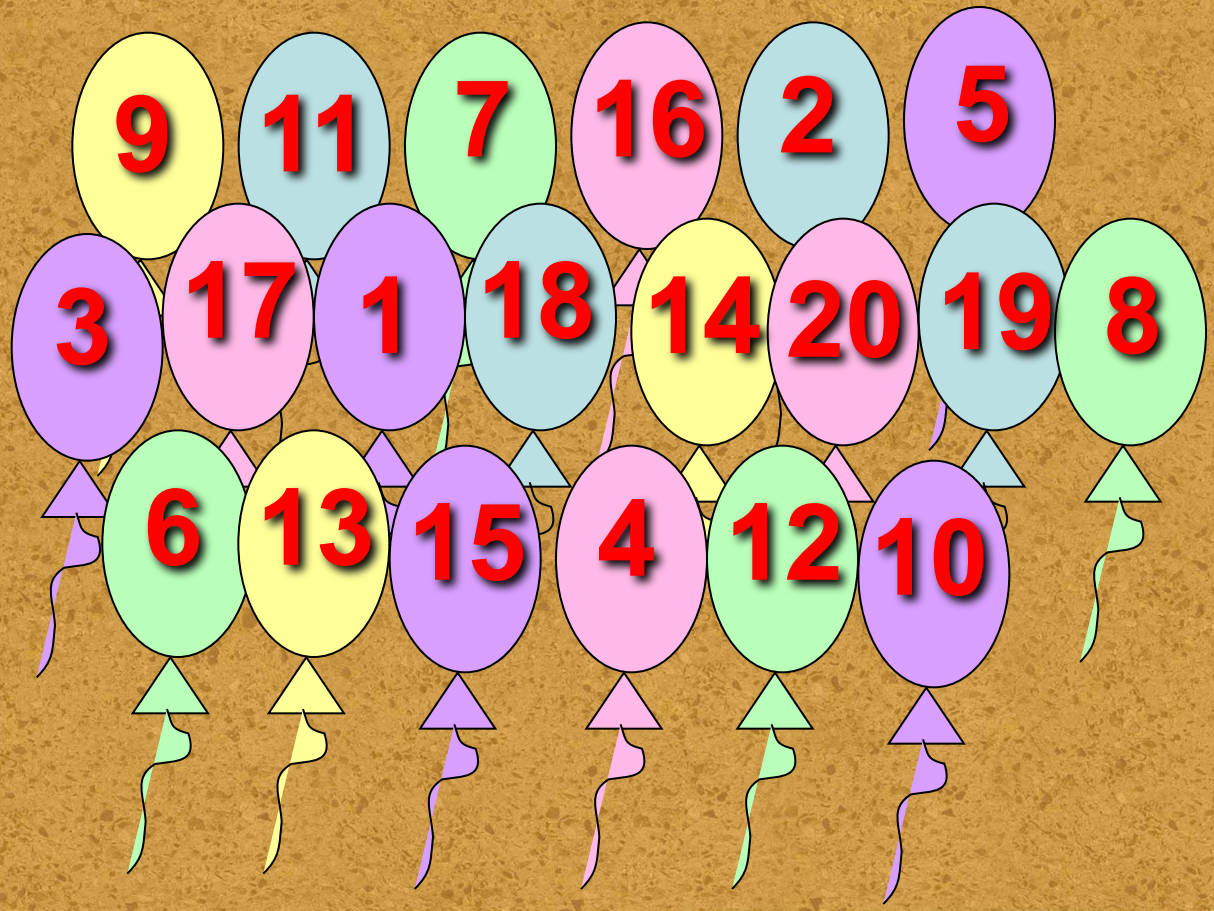

Напиши рядом с названием месяца его порядковый номер.

февраль	ноябрь	апрель
сентябрь	январь	июль
март	июнь	октябрь
август	май	декабрь

1 2 3 4 5 6 7 8 9 10 11 12

Напиши рядом с названием месяца его порядковый номер.

февраль	2	ноябрь		апрель	
сентябрь		январь		июль	
март		июнь		октябрь	
август		май		декабрь	

1 2 3 4 5 6 7 8 9 10 11 12

Напиши рядом с названием месяца его порядковый номер.

февраль	2	ноябрь		апрель	
сентябрь	9	январь		июль	
март		июнь		октябрь	
август		май		декабрь	

1 2 3 4 5 6 7 8 9 10 11 12

Напиши рядом с названием месяца его порядковый номер.

февраль	2	ноябрь		апрель	
сентябрь	9	январь		июль	
март	3	июнь		октябрь	
август		май		декабрь	

1 2 3 4 5 6 7 8 9 10 11 12

Напиши рядом с названием месяца его порядковый номер.

февраль	2	ноябрь		апрель	
сентябрь	9	январь		июль	
март	3	июнь		октябрь	
август	8	май		декабрь	

1 2 3 4 5 6 7 8 9 10 11 12

Напиши рядом с названием месяца его порядковый номер.

февраль	2	ноябрь	11	апрель	
сентябрь	9	январь		июль	
март	3	июнь		октябрь	
август	8	май		декабрь	

1 2 3 4 5 6 7 8 9 10 11 12

Напиши рядом с названием месяца его порядковый номер.

февраль	2	ноябрь	11	апрель	
сентябрь	9	январь	1	июль	
март	3	июнь		октябрь	
август	8	май		декабрь	

1 2 3 4 5 6 7 8 9 10 11 12

Напиши рядом с названием месяца его порядковый номер.

февраль	2	ноябрь	11	апрель	
сентябрь	9	январь	1	июль	
март	3	июнь	6	октябрь	
август	8	май		декабрь	

1 2 3 4 5 6 7 8 9 10 11 12

Напиши рядом с названием месяца его порядковый номер.

февраль	2	ноябрь	11	апрель	
сентябрь	9	январь	1	июль	
март	3	июнь	6	октябрь	
август	8	май	5	декабрь	

1 2 3 4 5 6 7 8 9 10 11 12

Напиши рядом с названием месяца его порядковый номер.

февраль	2	ноябрь	11	апрель	4
сентябрь	9	январь	1	июль	
март	3	июнь	6	октябрь	
август	8	май	5	декабрь	

1 2 3 4 5 6 7 8 9 10 11 12

Напиши рядом с названием месяца его порядковый номер.

февраль	2	ноябрь	11	апрель	4
сентябрь	9	январь	1	июль	7
март	3	июнь	6	октябрь	
август	8	май	5	декабрь	

1 2 3 4 5 6 7 8 9 10 11 12

Напиши рядом с названием месяца его порядковый номер.

февраль	2	ноябрь	11	апрель	4
сентябрь	9	январь	1	июль	7
март	3	июнь	6	октябрь	10
август	8	май	5	декабрь	

1 2 3 4 5 6 7 8 9 10 11 12

Напиши рядом с названием месяца его порядковый номер.

февраль	2	ноябрь	11	апрель	4
сентябрь	9	январь	1	июль	7
март	3	июнь	6	октябрь	10
август	8	май	5	декабрь	12

1 2 3 4 5 6 7 8 9 10 11 12

Сколько десятков и отдельных единиц в числах

десятки

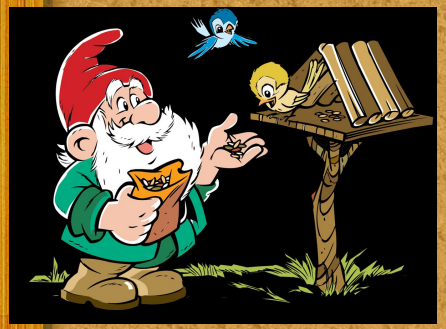

12

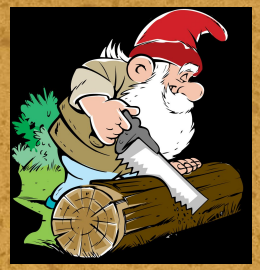

19

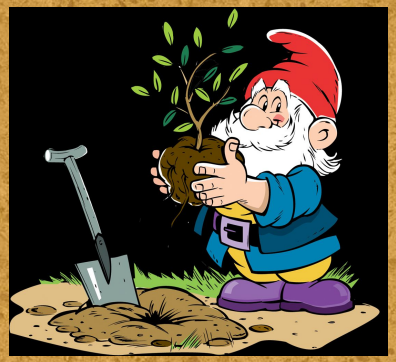

23

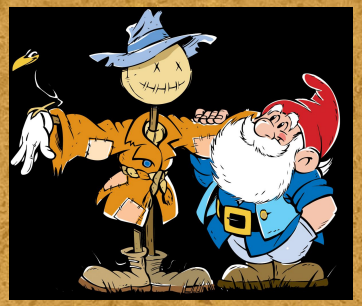

30

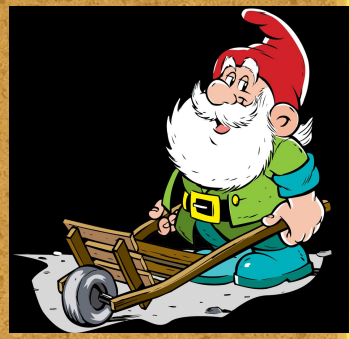

54

единицы

Заполни пропуски.

1 дес. 2 ед. = 12 ед.

15 ед. = 1 дес. 5 ед.

10 ед. = 1 дес. 0 ед.

1 дес. 6 ед. = 16 ед.

17 ед. = 1 дес. 7 ед.

20 ед. = 2 дес. 0 ед.

Из наименьшего двузначного числа отнимите наибольшее однозначное. Раскрасьте лампочку с правильным ответом.

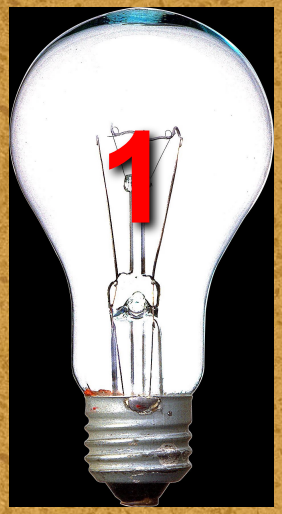

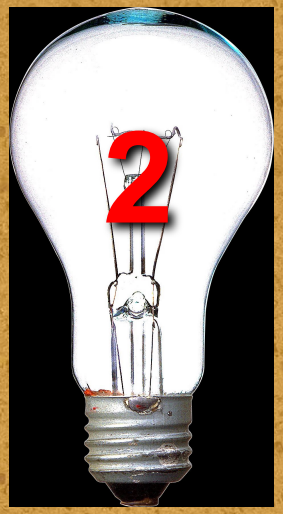

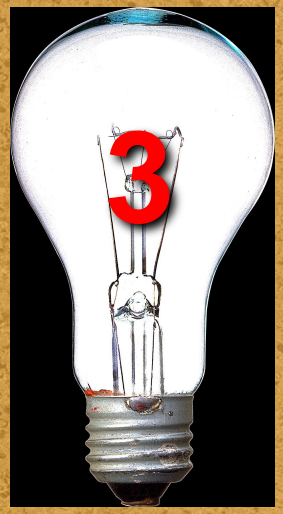

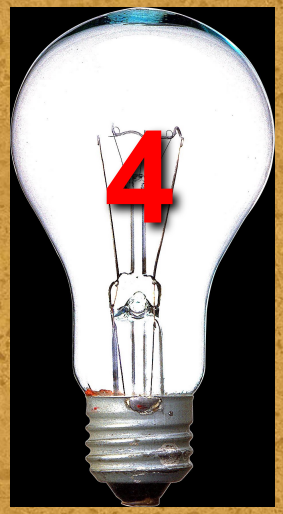

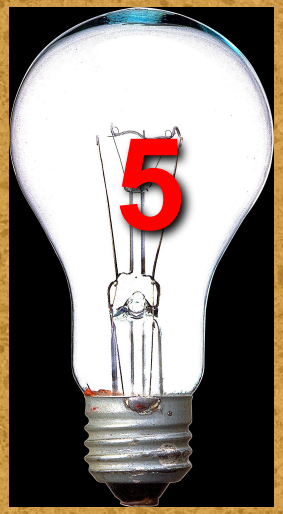

Из наименьшего двузначного числа отнимите наибольшее однозначное. Раскрасьте лампочку с правильным ответом.

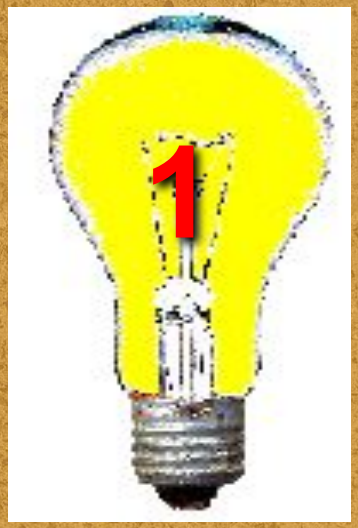

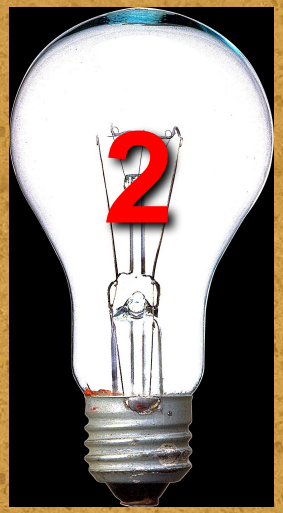

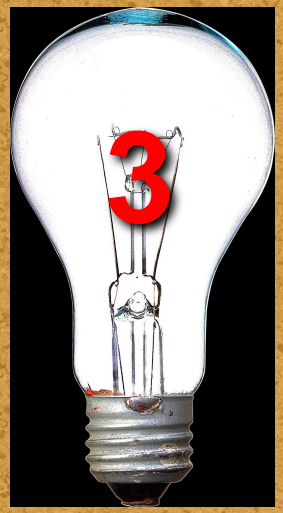

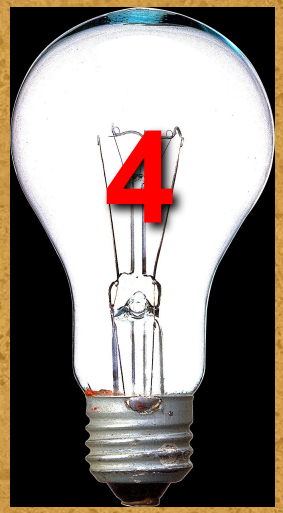

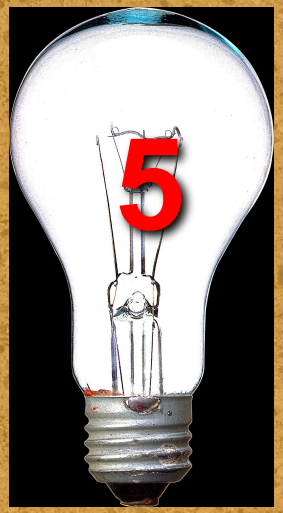

Рассели числа по "квартирам".

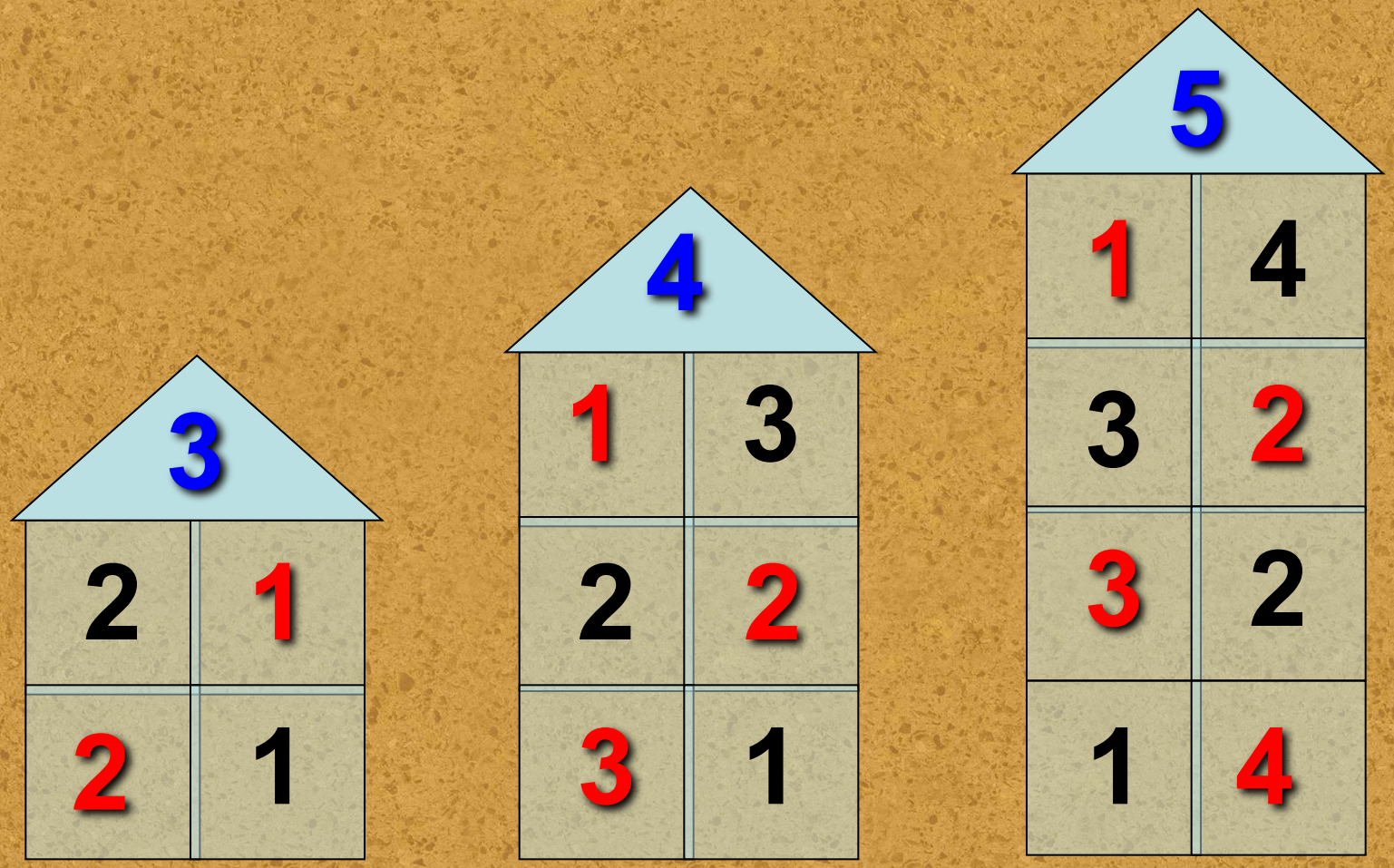

6

5	1
2	4
3	3
4	2
1	5

7

6	1
2	5
4	3
4	3
2	5
6	1

8

7	1
2	6
5	3
4	4
3	5
6	2
1	7

9

8	1
2	7
6	3
4	5
4	5
6	3
2	7
8	1

10

9	1
2	8
7	3
4	6
5	5
6	4
3	7
8	2
1	9

Раскрась предметы в примерах с неправильным ответом.

7 + 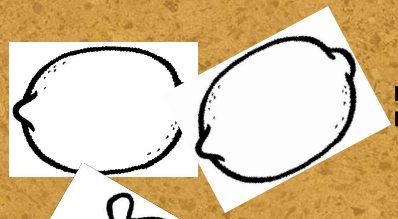 = 9

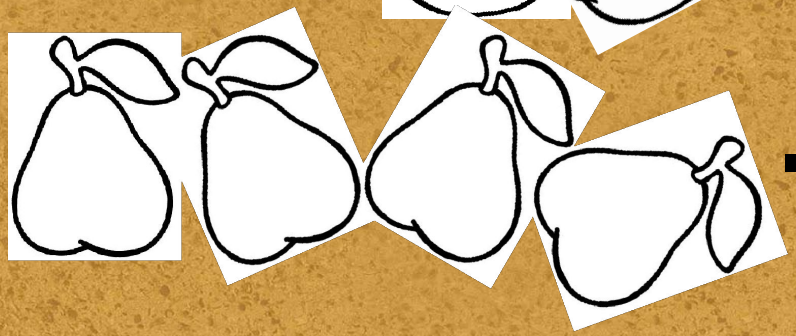 - 3 = 2

10 - 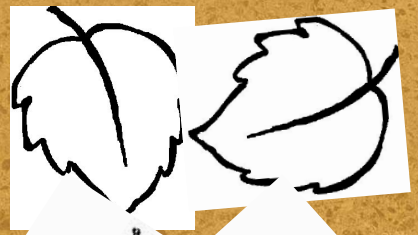 = 7

5 + 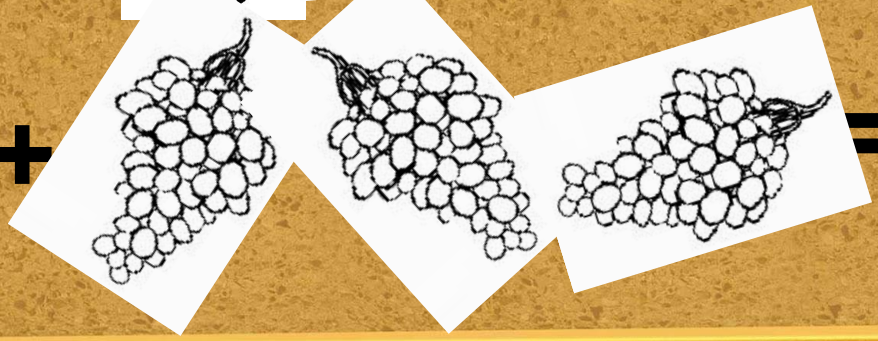 = 8

Раскрась предметы в примерах с неправильным ответом.

7 + 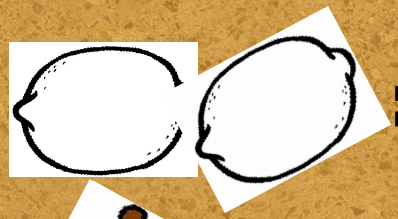 = 9

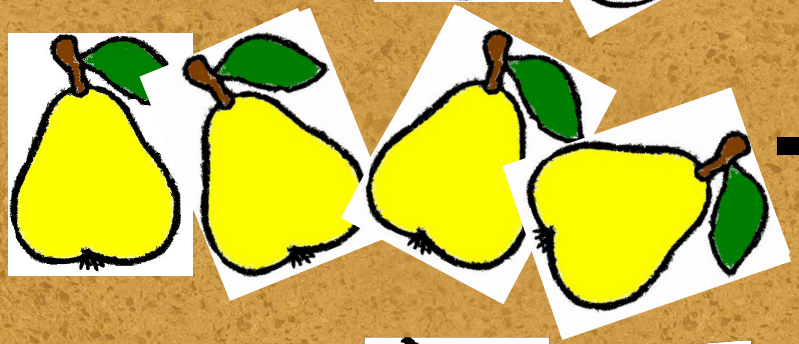 - 3 = 2

10 - 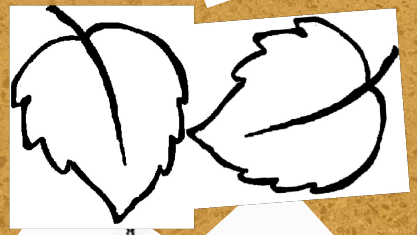 = 7

5 + 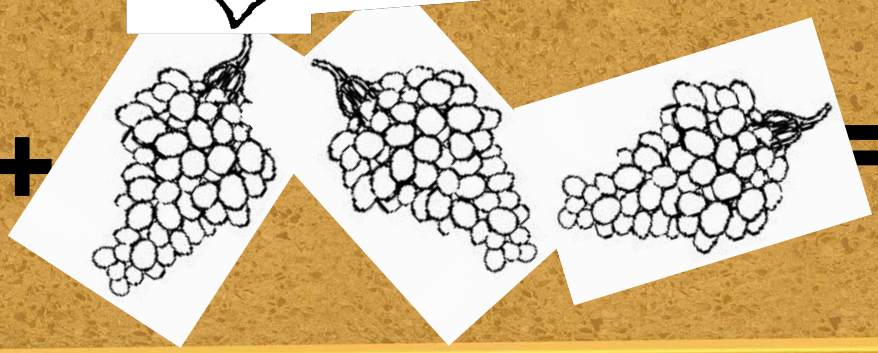 = 8

Раскрась предметы в примерах с неправильным ответом.

7 + 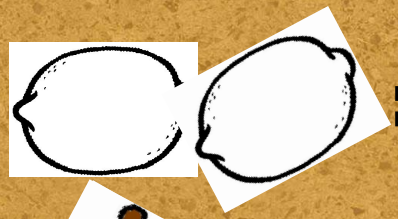 = 9

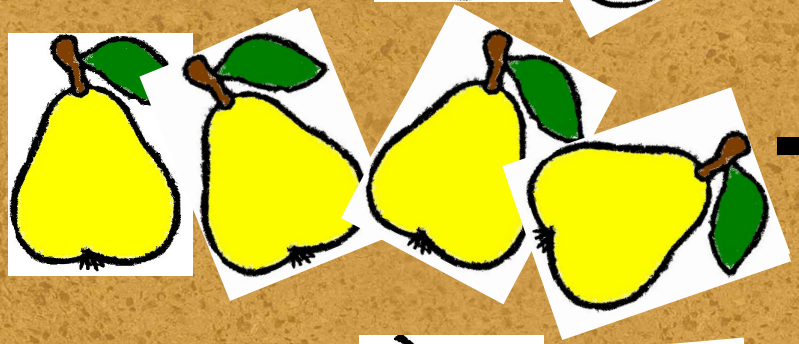 - 3 = 2

10 - 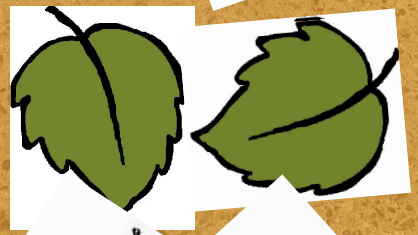 = 7

5 + 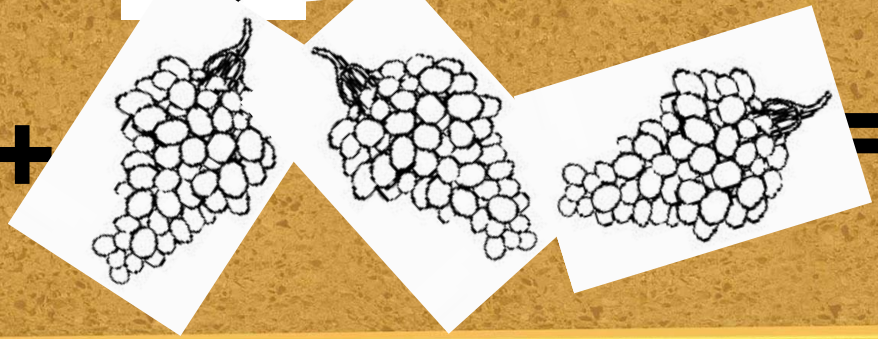 = 8

Заполни таблицу сложения.

+	1	2	3	4	5	6	7	8	9
1	2	3	4	5	6	7	8	9	10
2	3	4	5	6	7	8	9	10	
3	4	5	6	7	8	9	10		
4	5	6	7	8	9	10			
5	6	7	8	9	10				
6	7	8	9	10					
7	8	9	10						
8	9	10							
9	10								

Конец 2 части

Суркова О. П. Математика. Задания на лето. Иду во второй класс.

Картинки взяты с сайта: http://lenagold.ru/fon/clipart/alf.html

Презентацию выполнила учитель начальных классов МОУ "Новоаннинская гимназия" Пономарева Л. А.

Вы скачали эту презентацию на сайте – viki.rdf.ru