Средства представления и записи алгоритмов. **Блок – схемы.**

Виды алгоритмических структур. **Линейный алгоритм**

БЛОК – СХЕМЫ

Средства представления
и записи алгоритмов

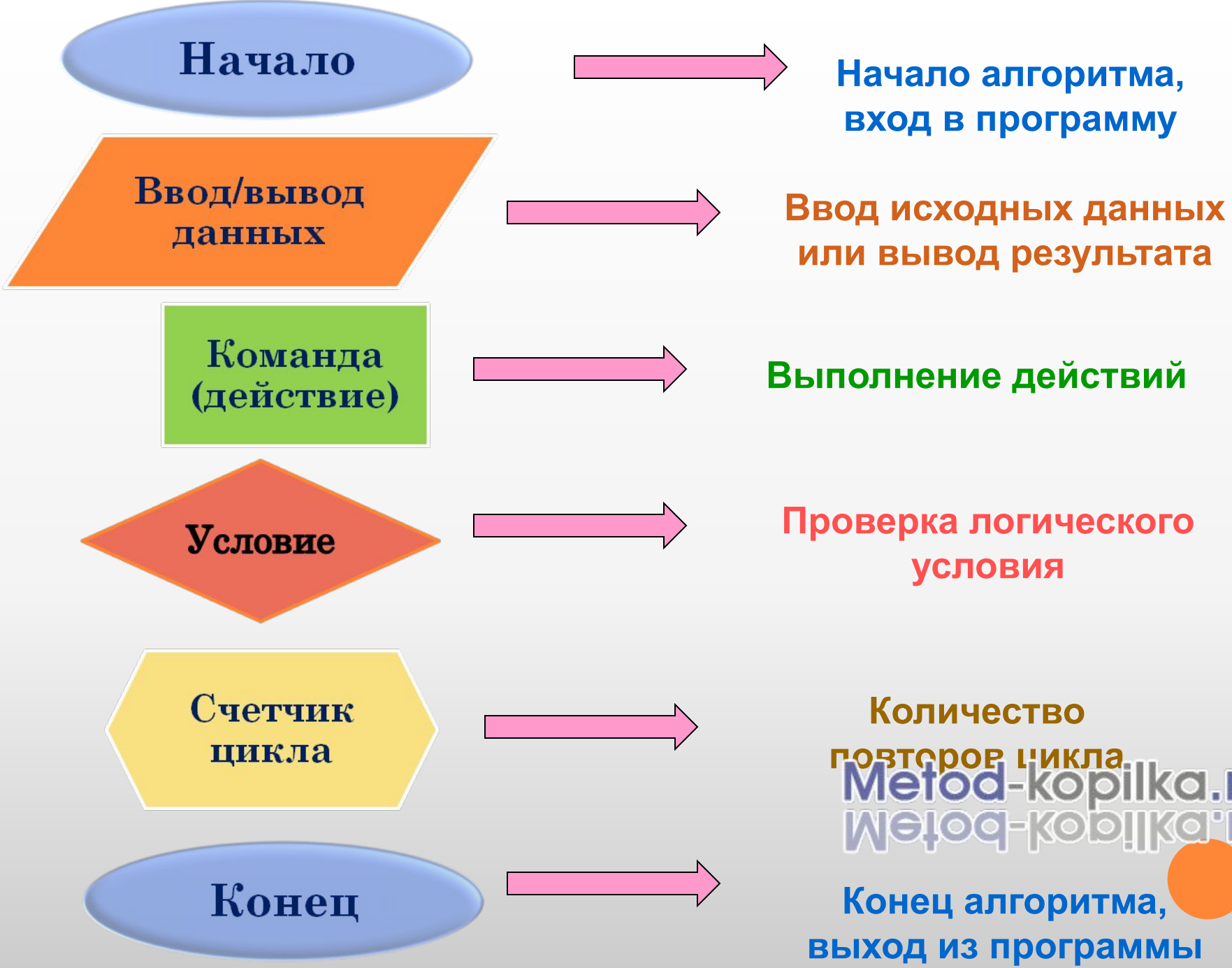

- ***Блок-схема*** – ***графическое представление*** ***алгоритма в виде последовательности связанных между собой функциональных блоков (стандартных графических элементов), каждый из которых соответствует выполнению одного или нескольких действий.***

Metod-kopilka.ru

ЛИНЕЙНЫЕ АЛГОРИТМЫ

Виды алгоритмических структур

ЛИНЕЙНЫЙ АЛГОРИТМ

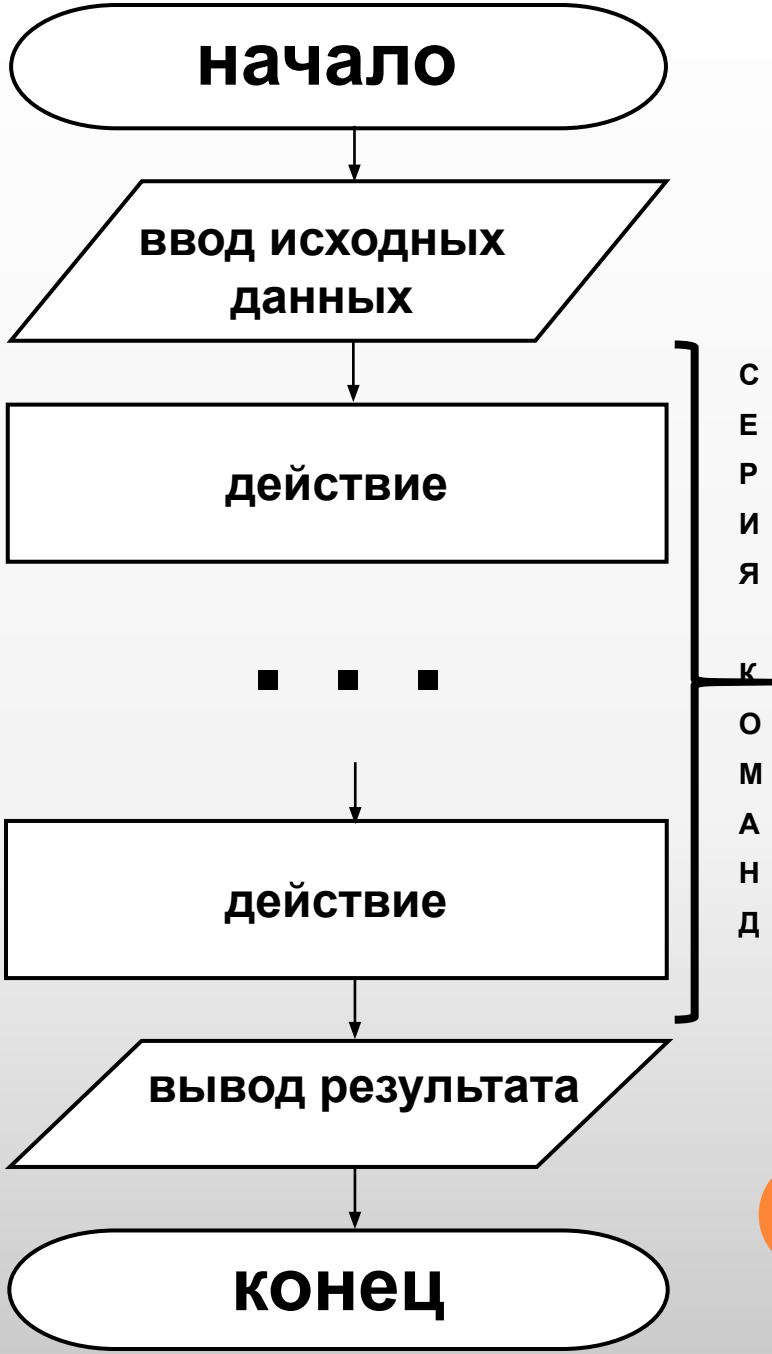

- алгоритм, все этапы которого выполняются однократно, в строгой последовательности

Пример 1

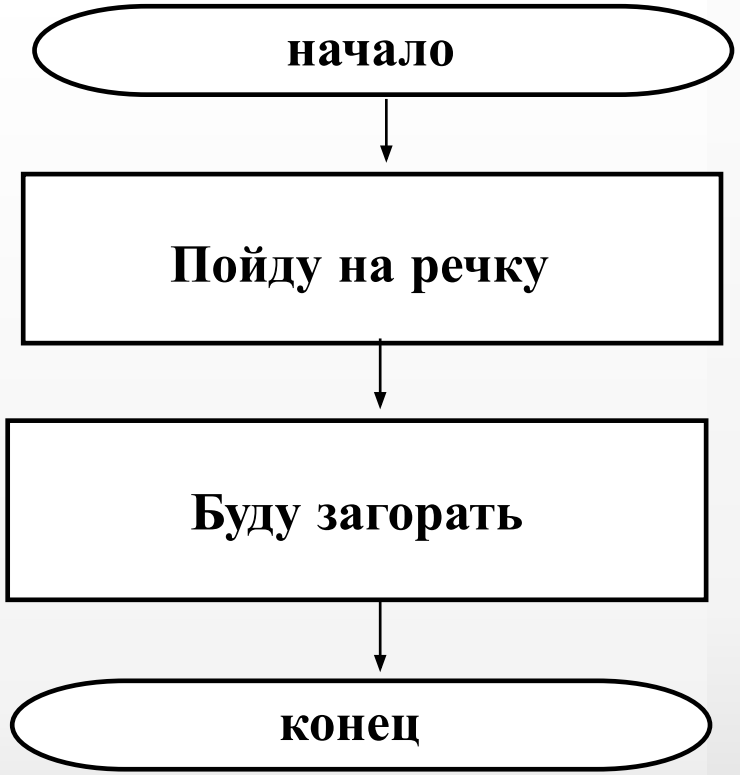

Пример 2

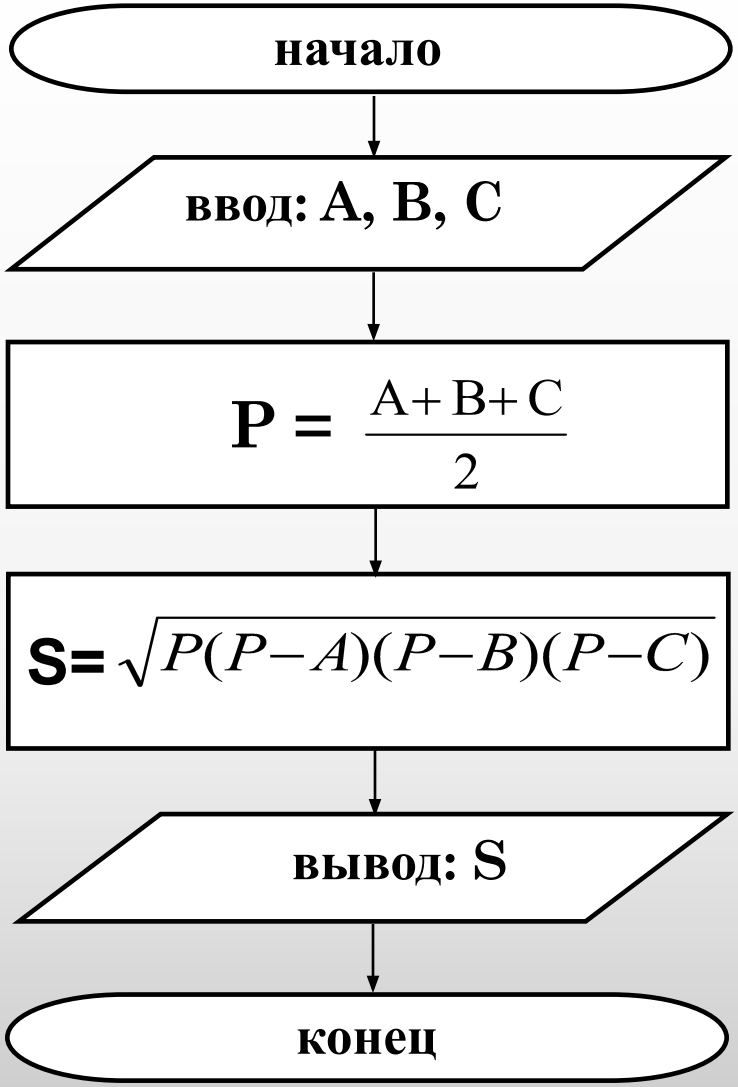

РЕШЕНИЕ ЗАДАЧ

№ 1

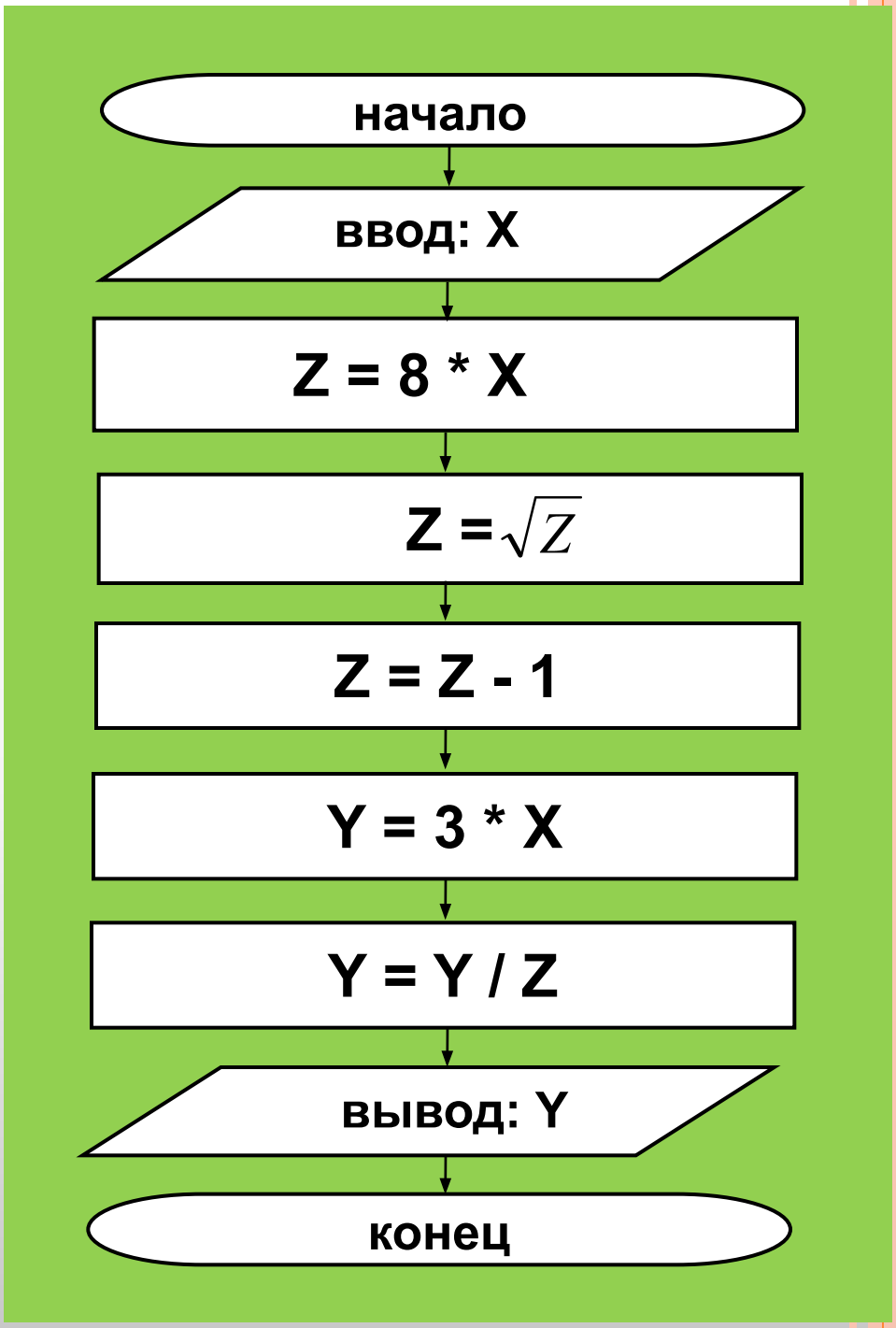

Используя блок-схему алгоритма ,

вычислите значение функции Y при X=2,

- **РЕШЕНИЕ:**

начало

1. X = 2
2. Z = 8 * 2 = 16
3. Z = √16 = 4
4. Z = 4 – 1 = 3
5. Y = 3 * 2 = 6
6. Y = 6 / 3 = 2

конец

№ 2

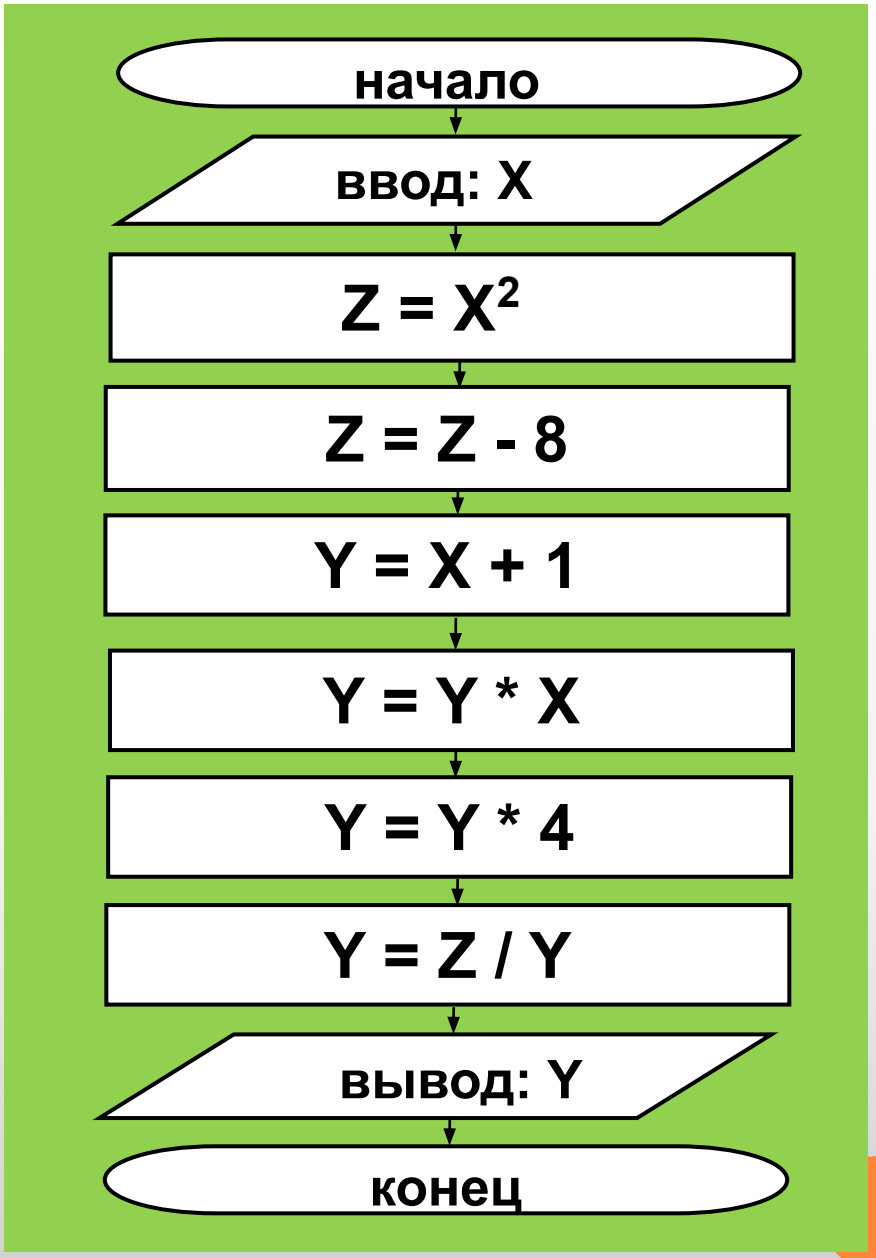

ИСПОЛЬЗУЯ БЛОК-СХЕМУ АЛГОРИТМА,

ВЫЧИСЛИТЕ ЗНАЧЕНИЕ ФУНКЦИИ Y ПРИ X=0; -1; 3

№ 3

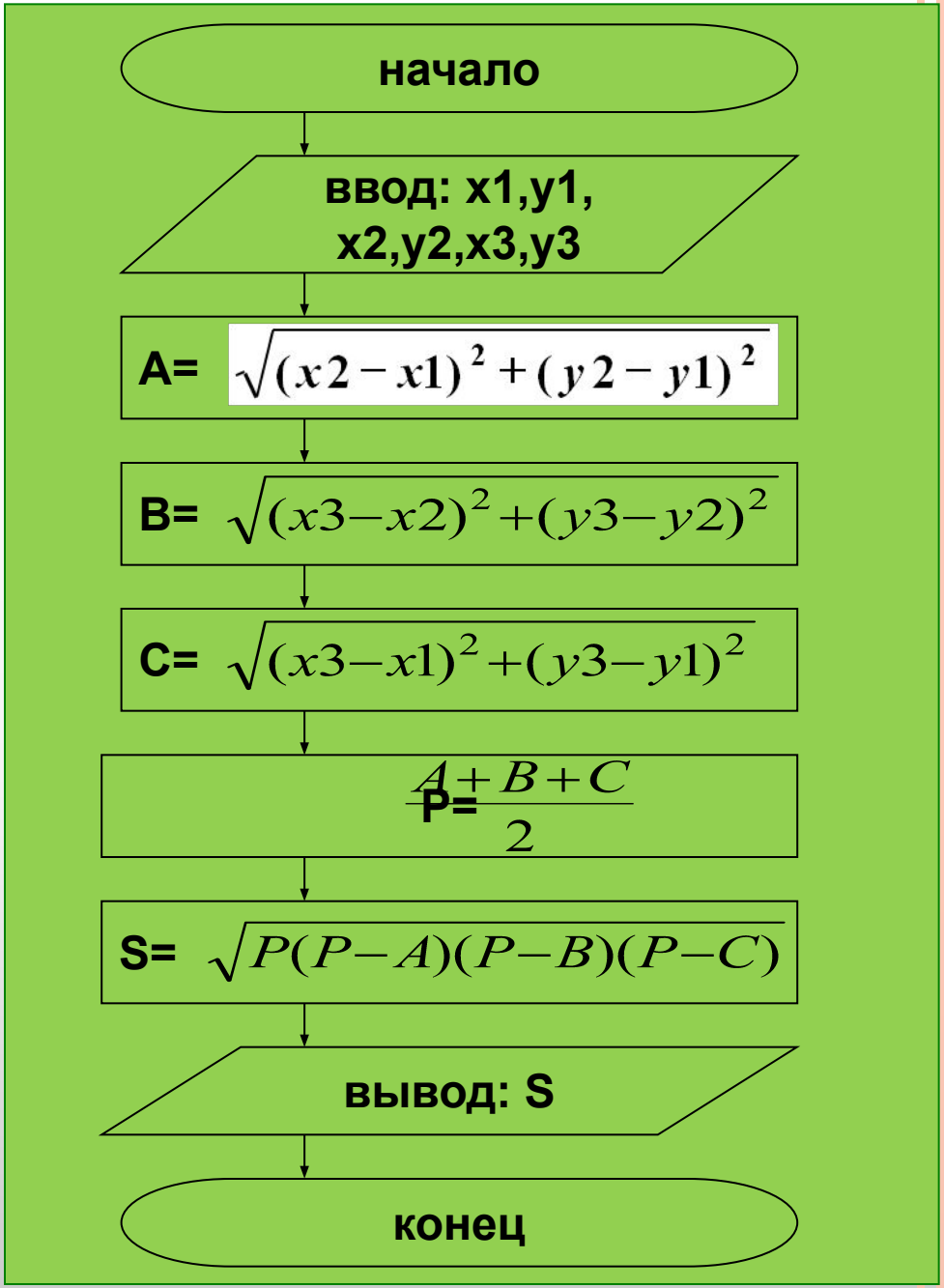

СОСТАВЬТЕ БЛОК-СХЕМУ АЛГОРИТМА РЕШЕНИЯ ПОСТАВЛЕННОЙ ЗАДАЧИ.

ДАНЫ КООРДИНАТЫ ВЕРШИН ТРЕУГОЛЬНИКА ABC.

НАЙТИ ЕГО ПЛОЩАДЬ.

№ 4

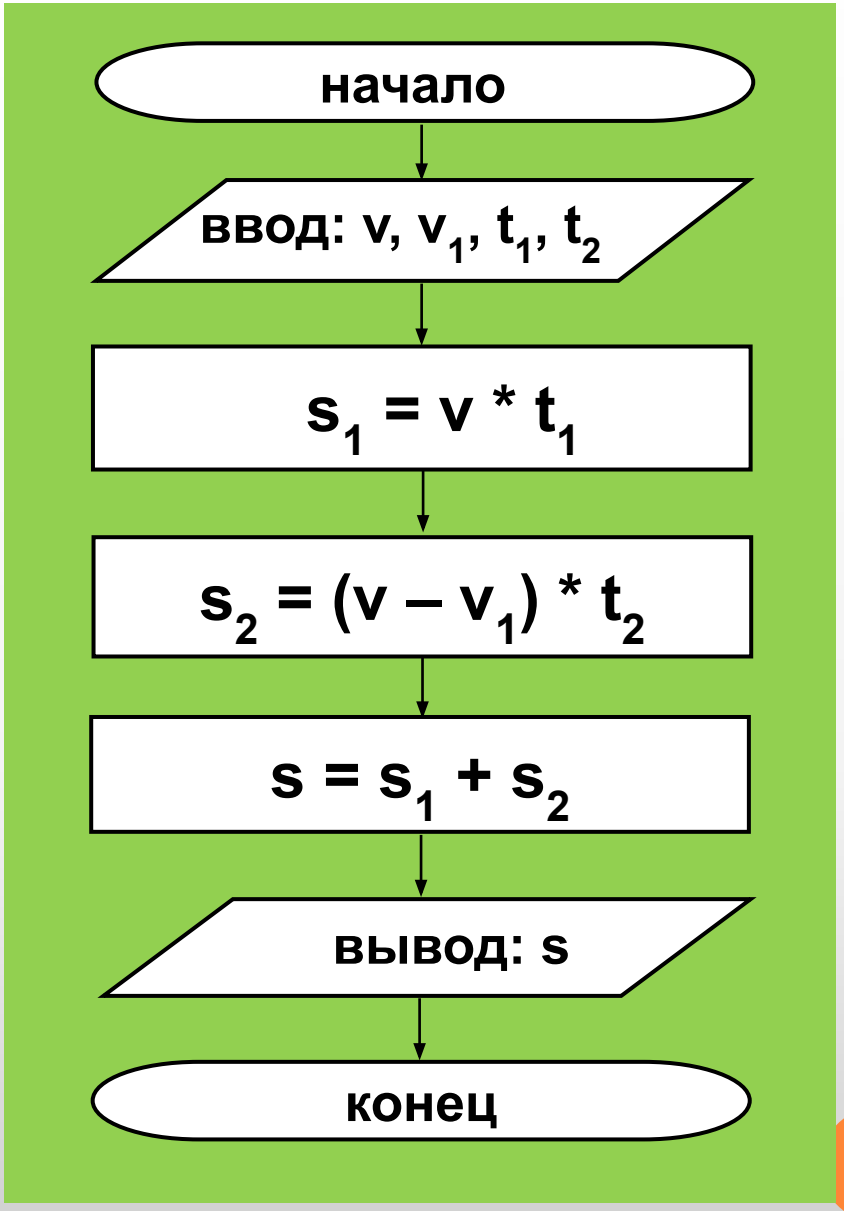

Составьте блок-схему алгоритма решения поставленной задачи.

Вычислить путь, пройденный лодкой, если ее скорость в стоячей воде v км/ч, скорость течения реки v_1 км/ч, время движения по озеру t_1 ч, а против течения реки – t_2 ч.

№ 5

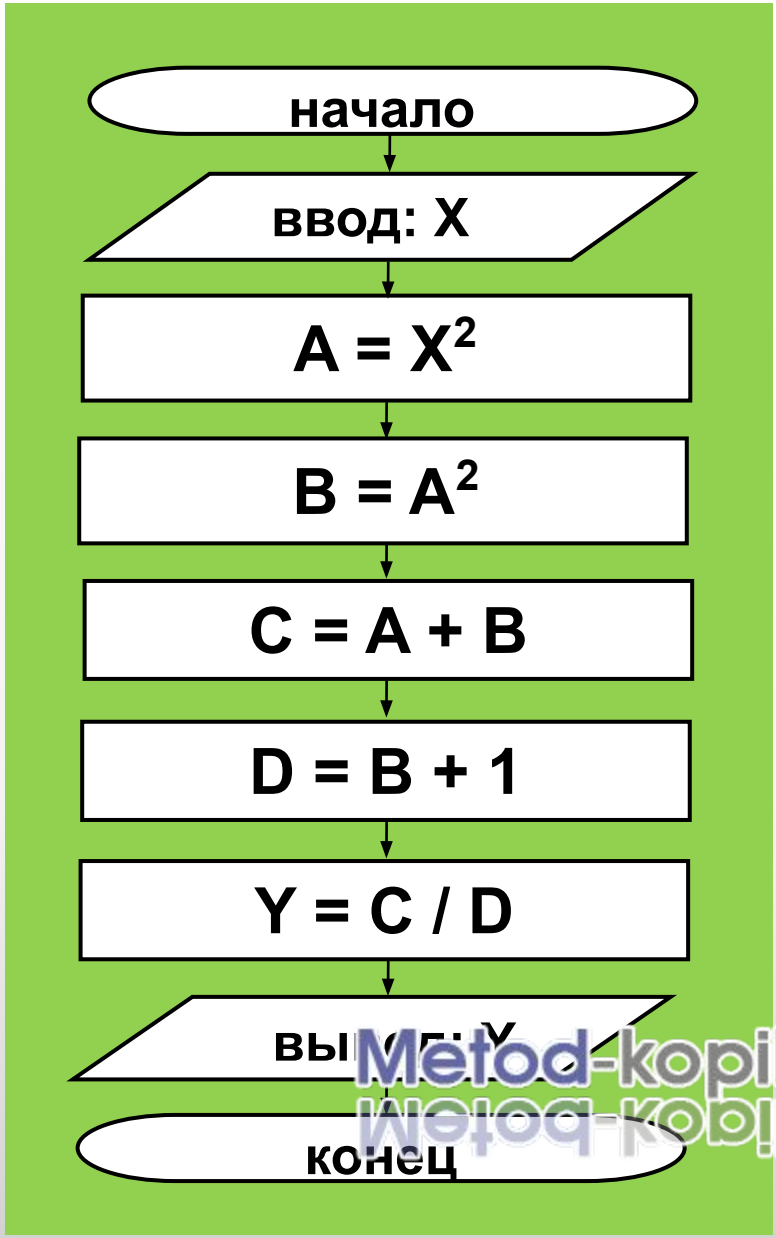

По данной блок-схеме вычисления значения некоторой функции,

- **восстановите условие задачи;**
- **напишите формулу вычисления значения функции.**

Metod-kopilka.ru

ДОМАШНЕЕ ЗАДАНИЕ

Алгоритм

Свойства алгоритма

Исполнитель

СКИ

Способы описания алгоритмов

Блок-схема

Линейный алгоритм

…

Metod-kopilka.ru

СОСТАВЬТЕ БЛОК-СХЕМЫ АЛГОРИТМА РЕШЕНИЯ ПОСТАВЛЕННЫХ ЗАДАЧ.

№ 1

- **В квадратной комнате шириной A и высотой B есть окно и дверь с размерами C на D и M на N соответственно. Вычислите площадь стен для оклеивания их обоями.**

№ 2

- **Дана величина A, выражающая объем информации в байтах. Перевести A в более крупные единицы измерения информации.**

№ 3

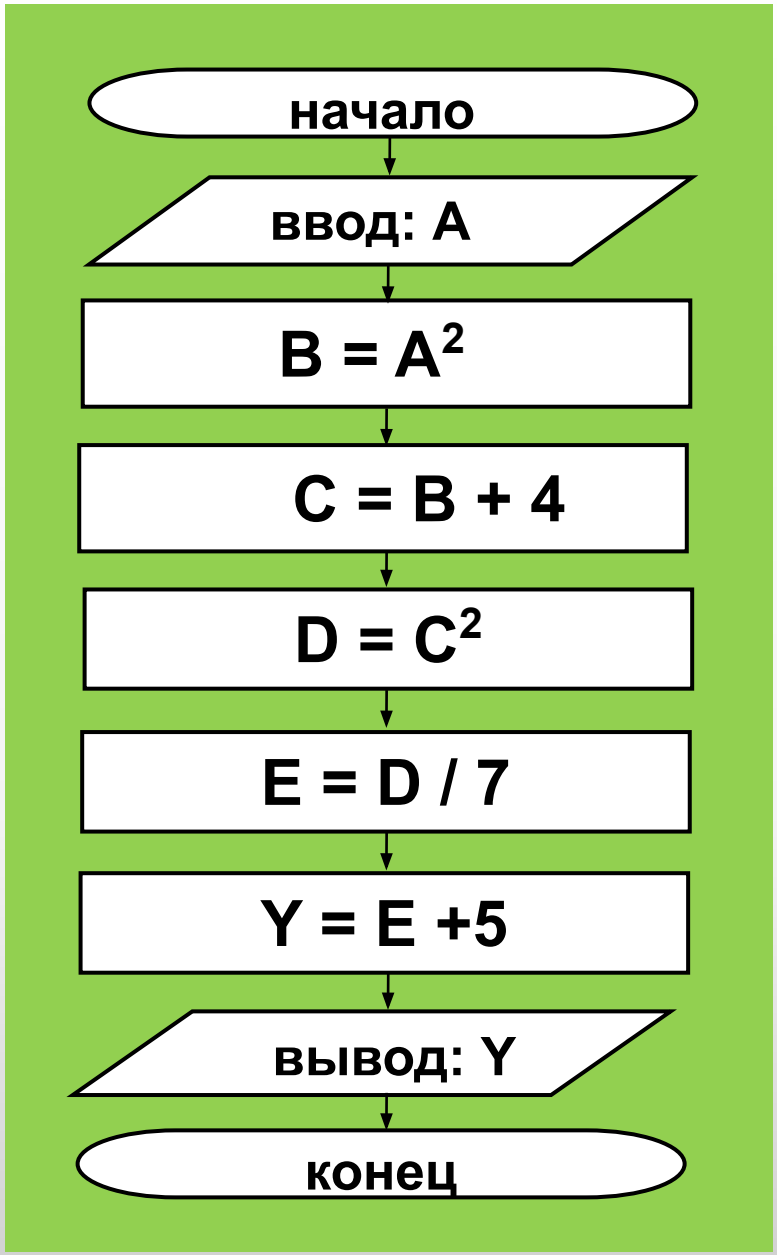

- **По данной блок-схеме вычисления значения некоторой функции, восстановите условие задачи; напишите формулу вычисления значения функции.**

ИТОГИ УРОКА:

- **Сегодня я узнал…**
- **Было интересно…**
- **Было трудно…**
- **Я выполнял задания…**
- **Я понял, что…**
- **Теперь я могу…**
- **Я научился…**
- **Урок дал мне для жизни…**