правило

физ. минутка для глаз

логическое задание

задачи

устный счёт

домашнее задание

Заполни магический квадрат.

8	1	6
3		
		2

12 ? 7 ? 6 ?

6 + 12 = 18

12 − 7 = 5

7 + 3 = 10

Разбей фигуры на группы:

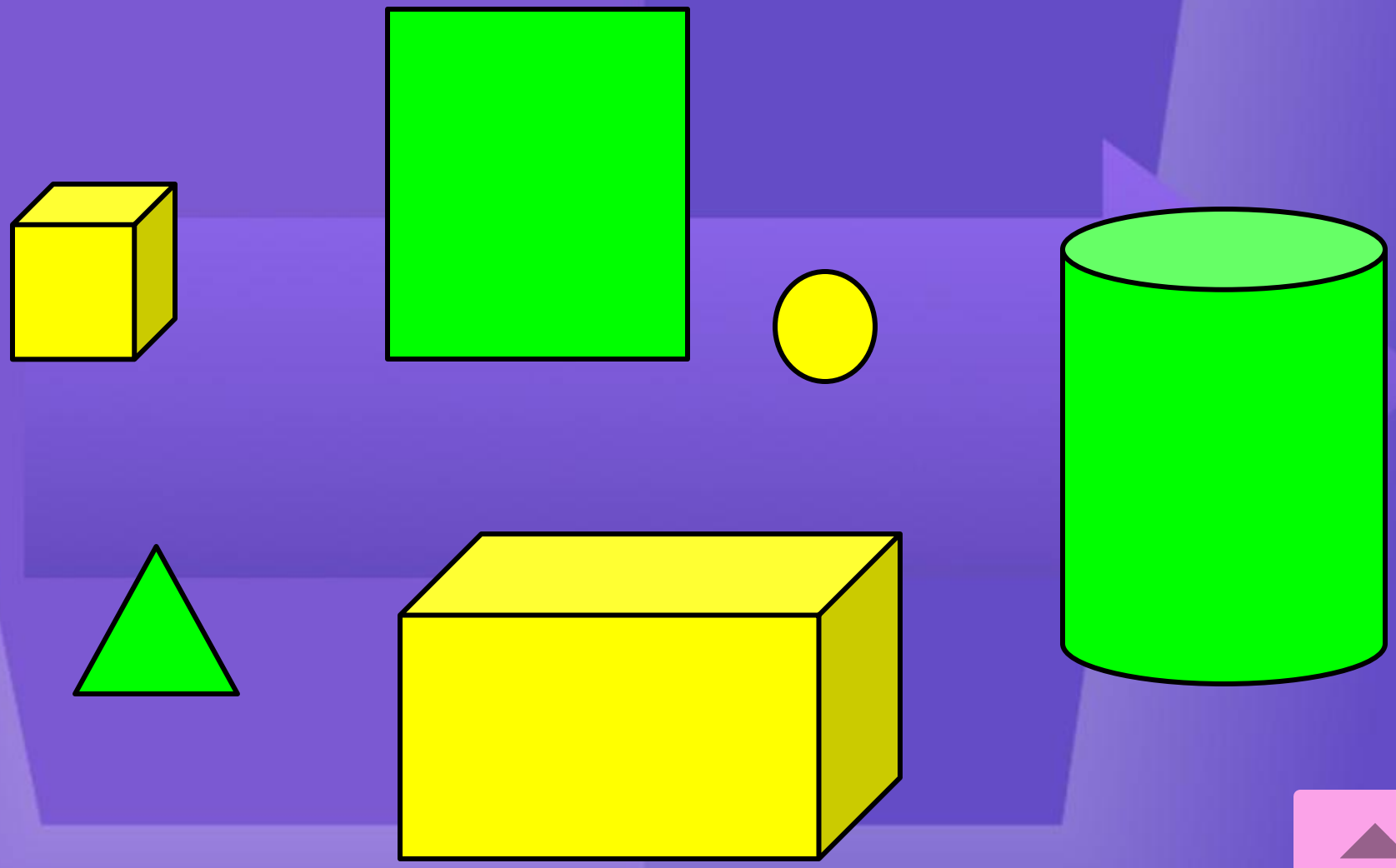

Прямоугольный параллелепипед

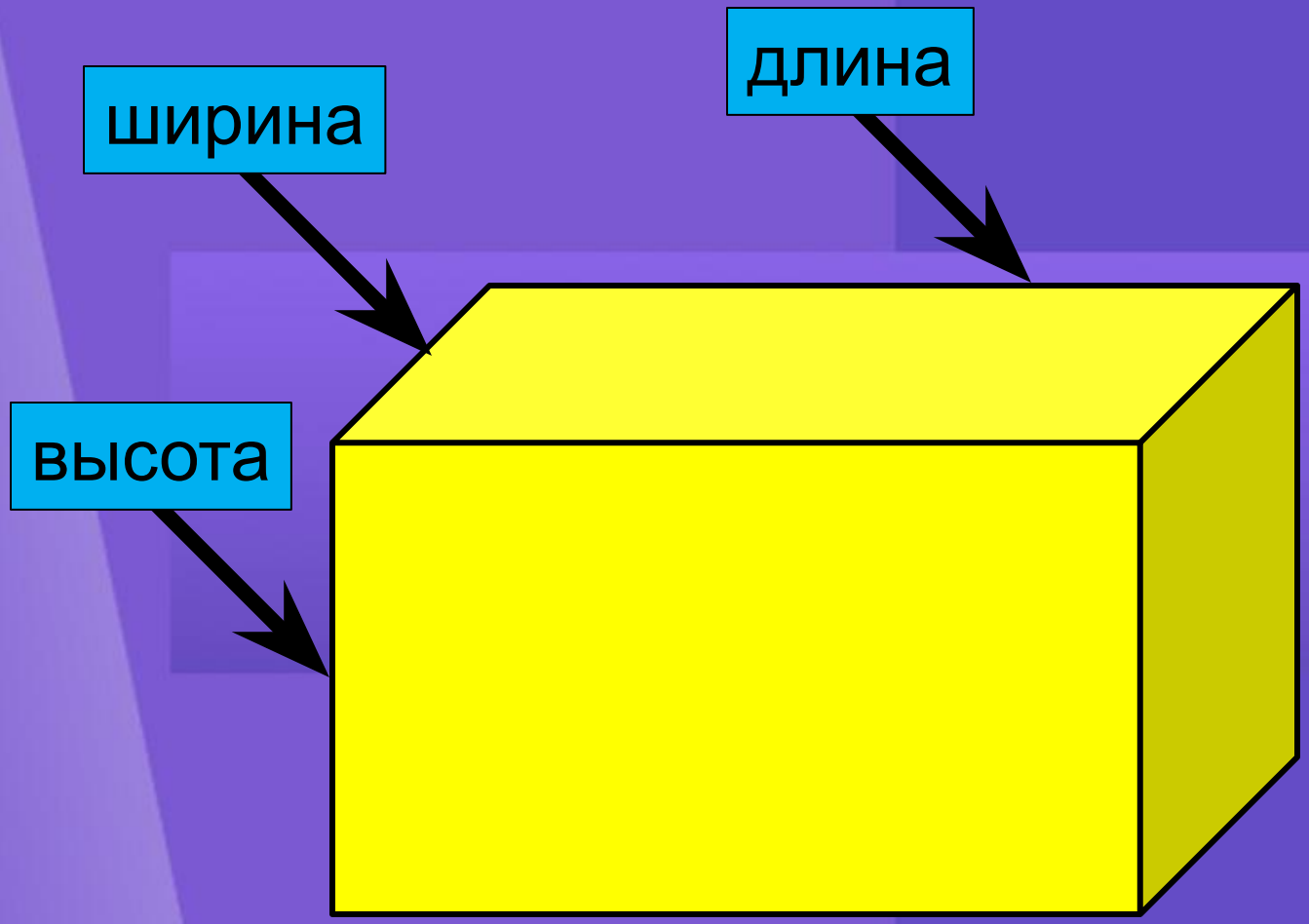

Прямоугольный параллелепипед, у которого длина, ширина, высота равны между собой называется КУБ.

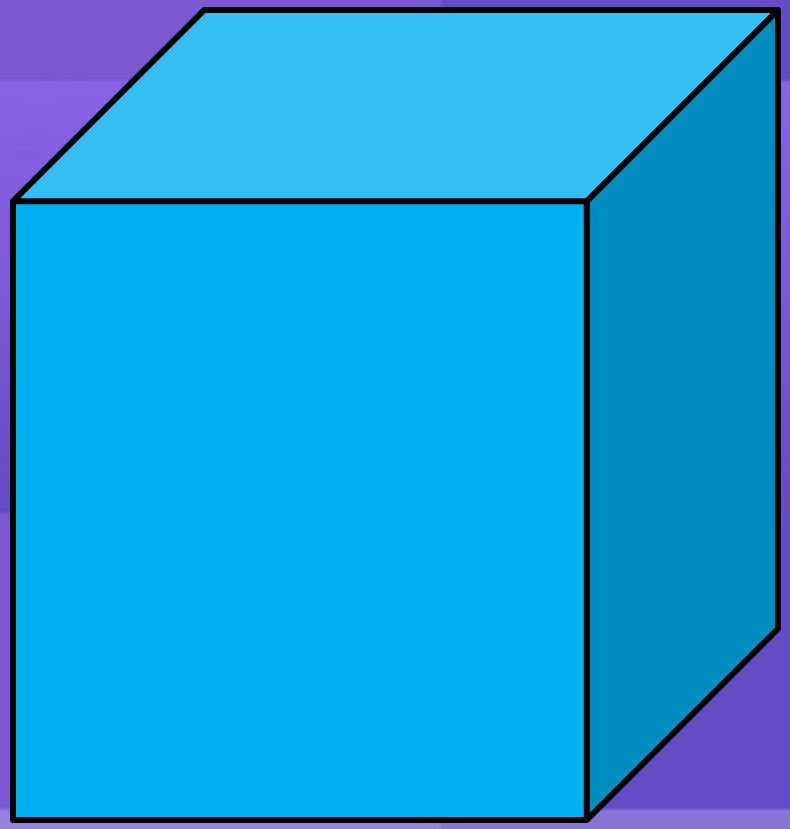

Поверхность прямоугольного параллелепипеда состоит из 6 граней

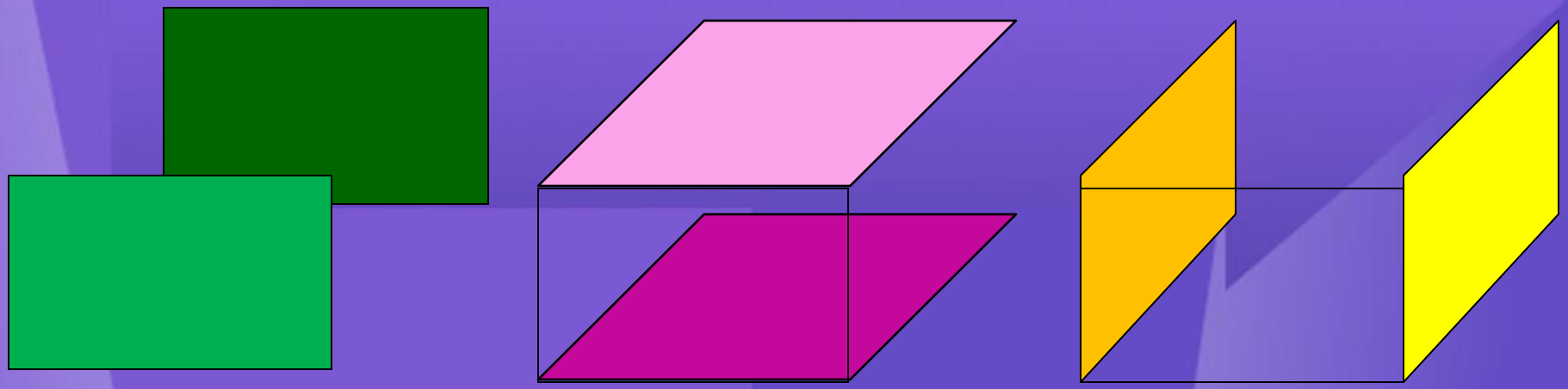

Стороны граней называются **ребрами** параллелепипеда

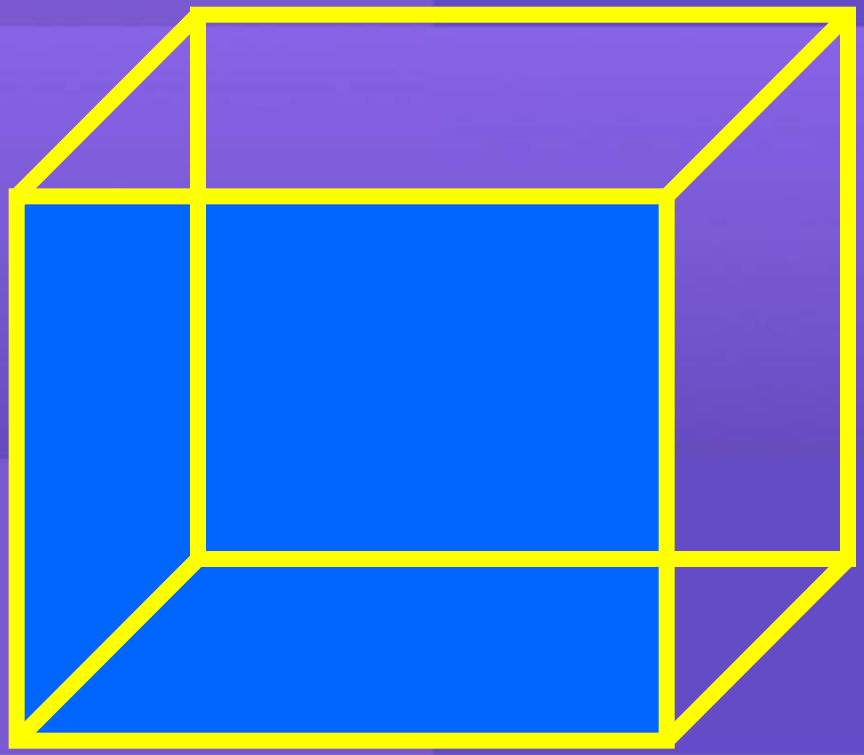

Параллелепипед имеет по **4 равных** ребра

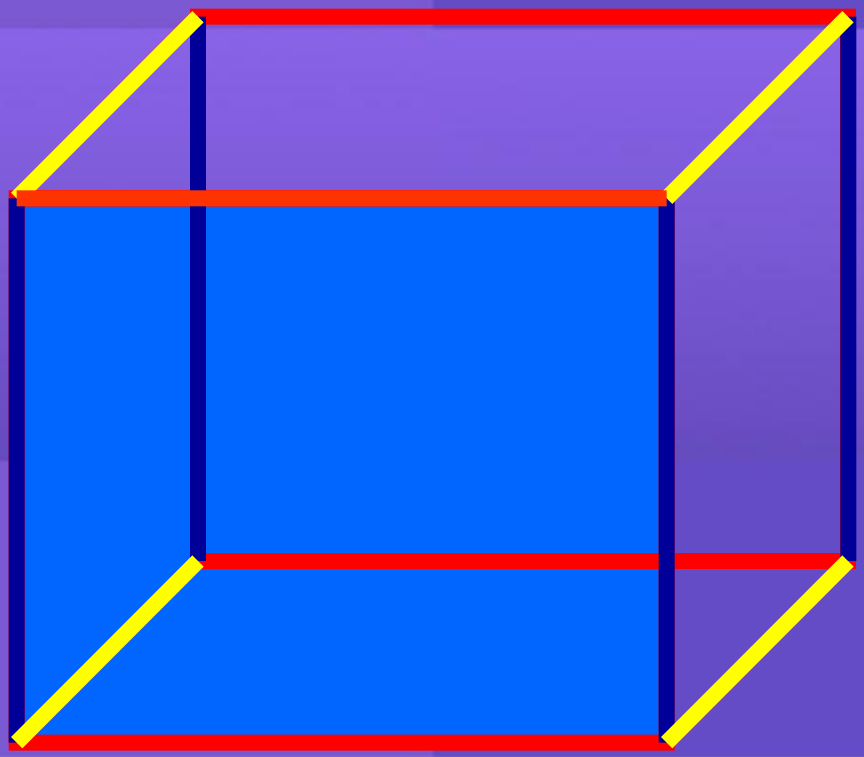

Вершины граней называются **вершинами** параллелепипеда. Их - 8.

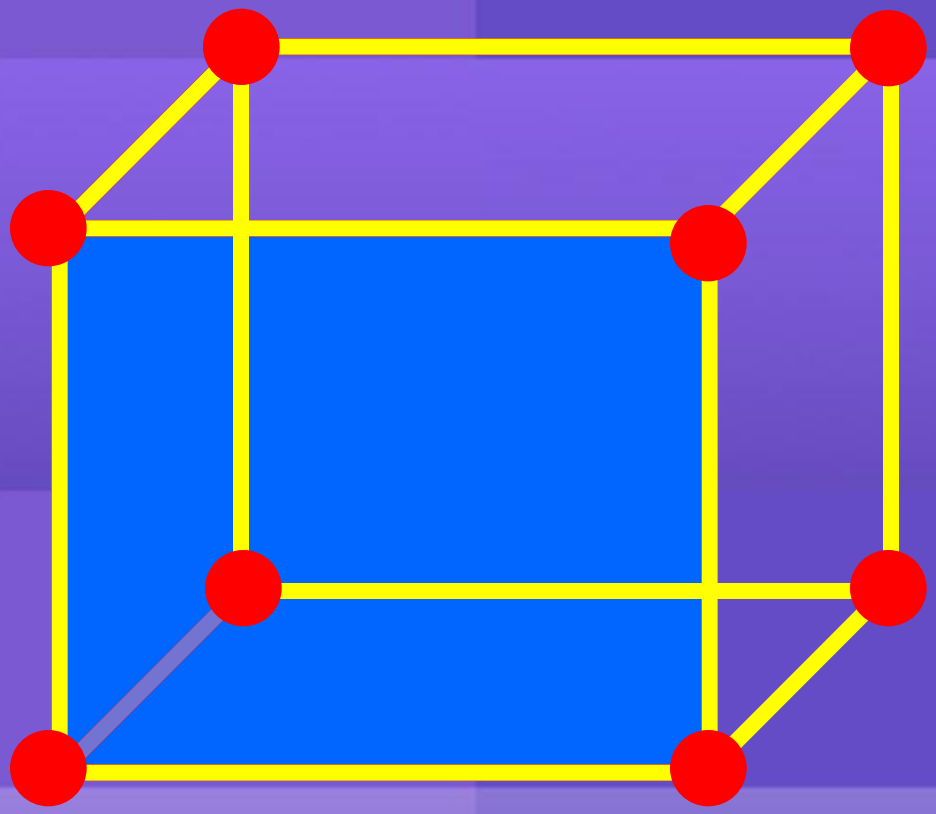

Будьте здоровы!
Берегите зрение!

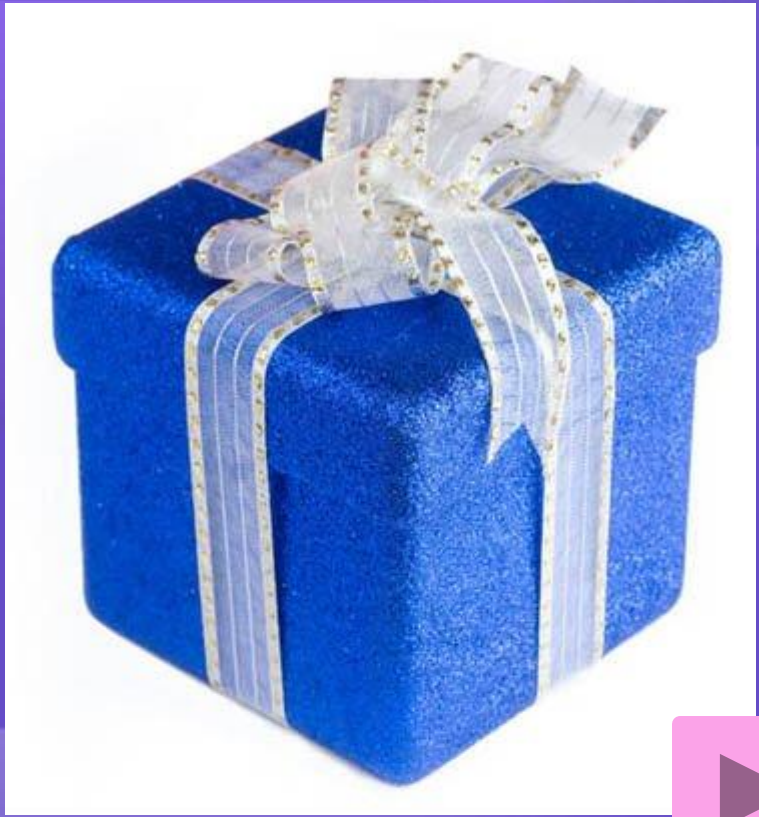

Для изготовления каркаса подарочной коробки взяли 12 дм проволоки. Какова длина ребра коробки, если коробка имеет форму куба?

Решение:

У куба 12 одинаковых рёбер.

12:12=1(дм)

Ответ: 1 дм.

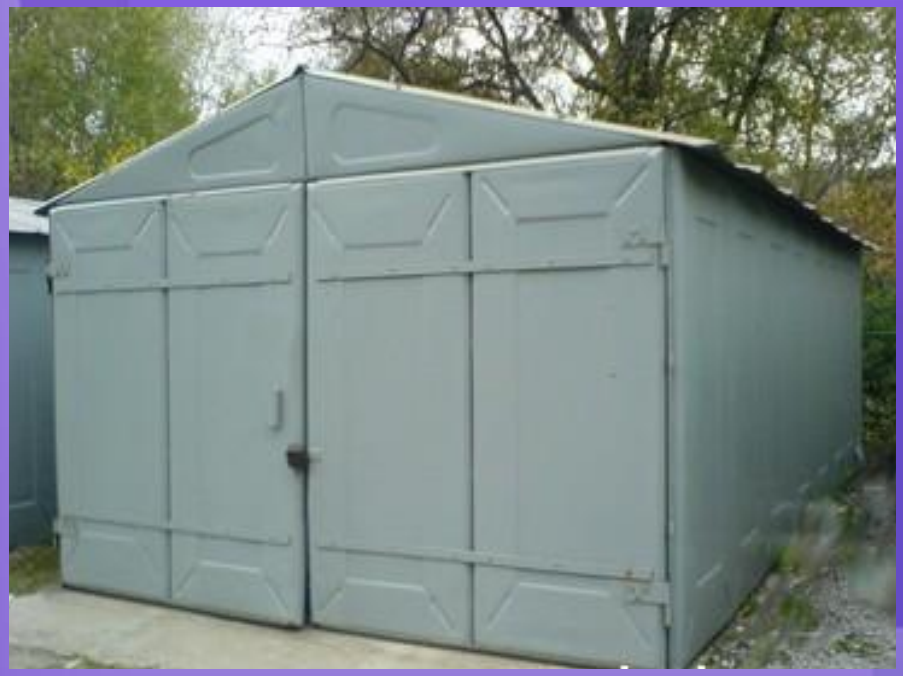

Какова площадь пола внутри гаража, если высота гаража 2 м, длина 6 м, а ширина в 2 раза больше высоты?

Решение:

1) $2 \cdot 2 = 4$ (м) – ширина

2) $S = 4 \cdot 6 = 24$ (м²)

Ответ: 24 м².

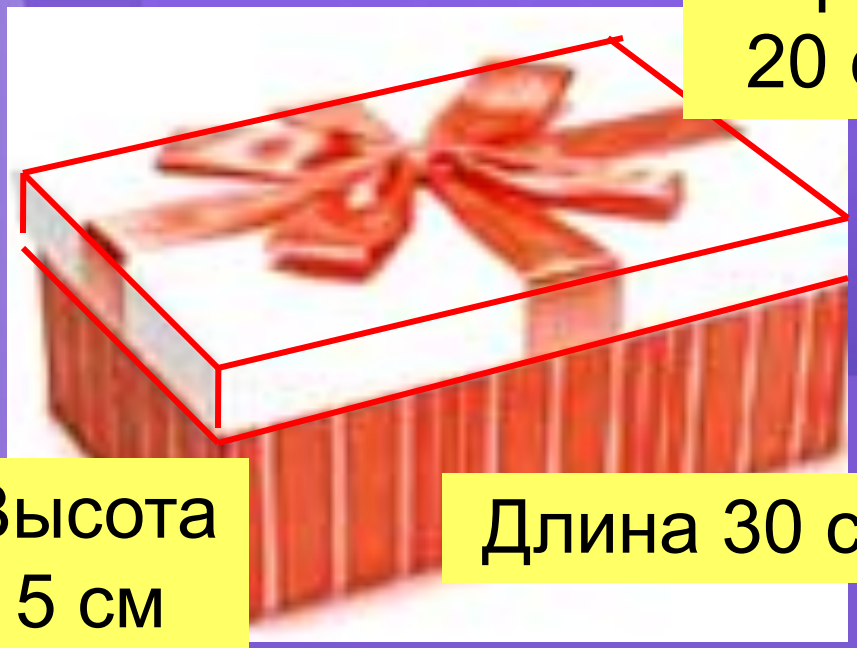

Сколько тульских пряников можно упаковать в коробку с такими размерами?

30

40

50

Ширина 20 см

Высота 5 см

Длина 30 см

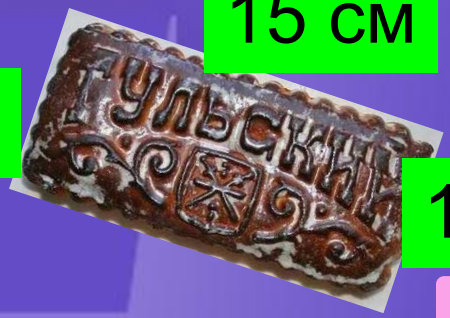

15 см

5 см

1 см

Молодец!

Подумай!

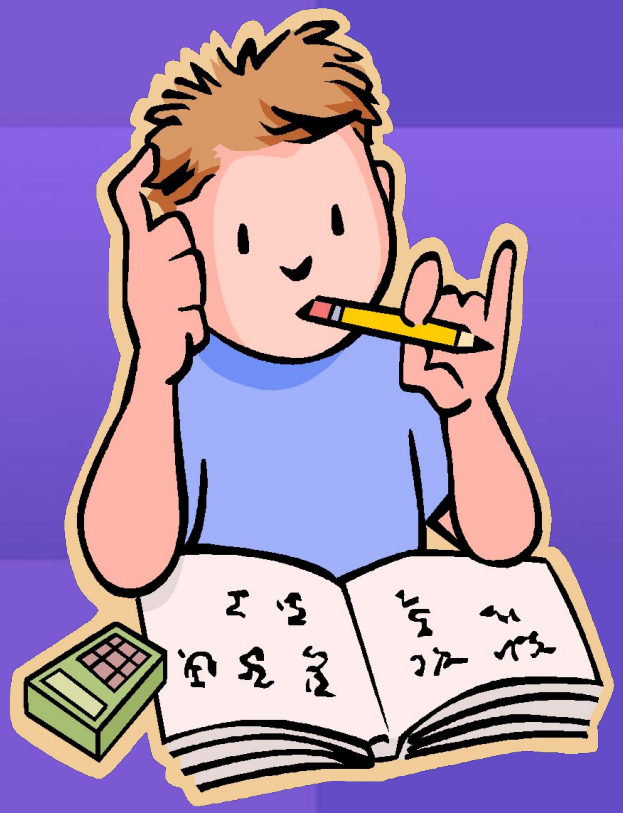

Домашнее задание:

страница 25 № 6