Построение графиков функций, содержащих модуль

8 класс

Учитель математики
МОУ СОШ № 117
Щербина Антонина Николаевна

Цели урока:

- Продолжить формирование навыка построения графиков функций, содержащих модуль;
- обратить внимание на геометрический смысл модуля;
- Научить применять полученные знания при построении графиков квадратичной функции.

Математический диктант

Вариант 1

1. Может ли быть отрицательным значение суммы 2+|x|?
2. Может ли равняться нулю значение разности 2|x| - |x|?
3. При каких значениях y верно равенство – y = |-y|?
4. Решите уравнение |x - 2| = 5
5. Схематично постройте график функции y = |x|
6. Схематично постройте график функции y = - |x| + 2
7. Схематично постройте график функции y = |x - 2|

Вариант 2

1. Может ли быть отрицательным значение суммы |x| + 6?
2. Может ли равняться нулю значение разности 3|x| - |x|?
3. При каких значениях y верно равенство – y = |y|?
4. Решите уравнение |x - 3| = 4
5. Схематично постройте график функции y = - |x|
6. Схематично постройте график функции y = |x| + 2
7.

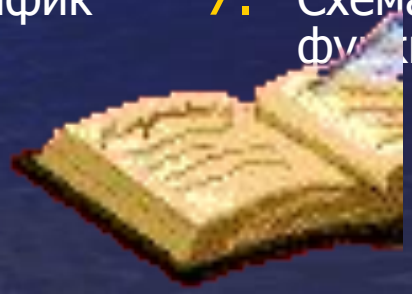

Схематично постройте график функции y = |x + 2|

Приложение

Ответы

Вариант 1

1. Нет
2. При $x = 0$
3. При $y \leq 0$
4. $X = 7$, $X = -3$

Вариант 2

1. Нет
2. При $x = 0$
3. При $y \leq 0$
4. $X = 7$, $X = -1$

Ответы

Вариант 1

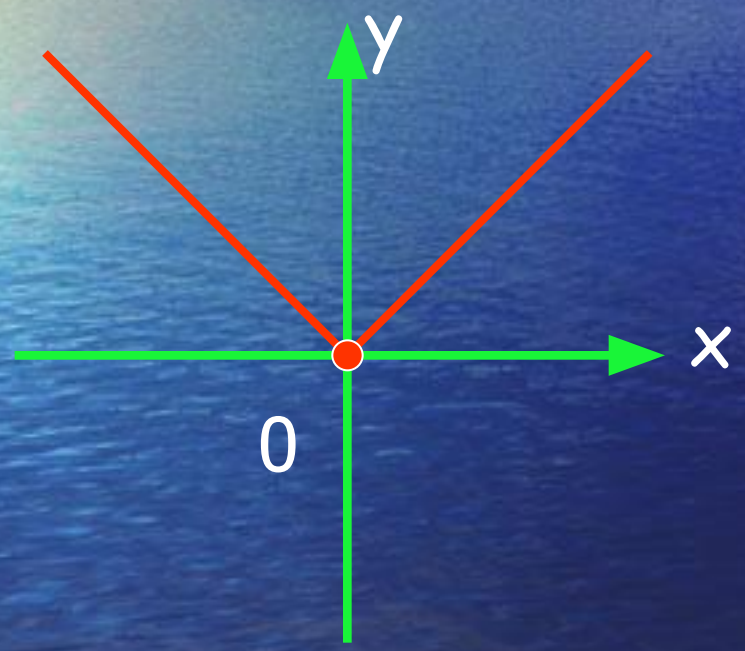

$y = |x|$

Вариант 2

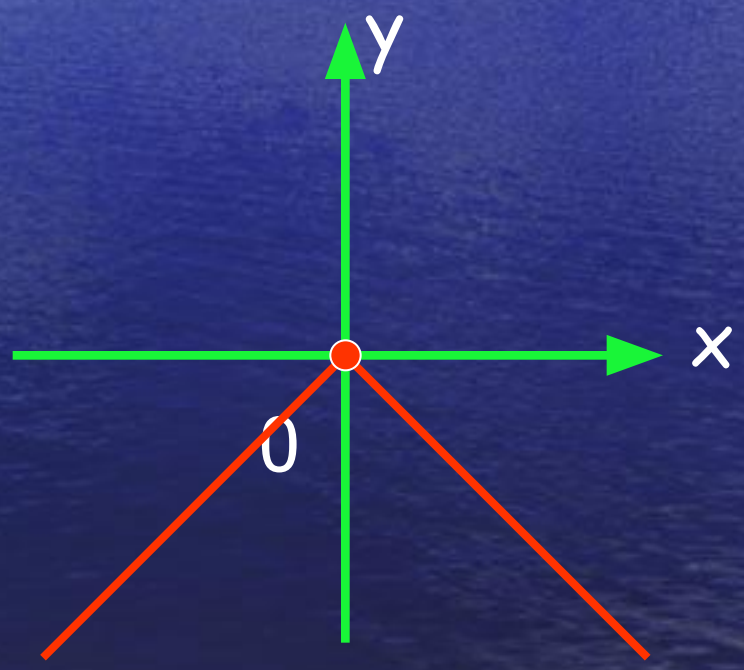

$y = -|x|$

Ответы

Вариант 1

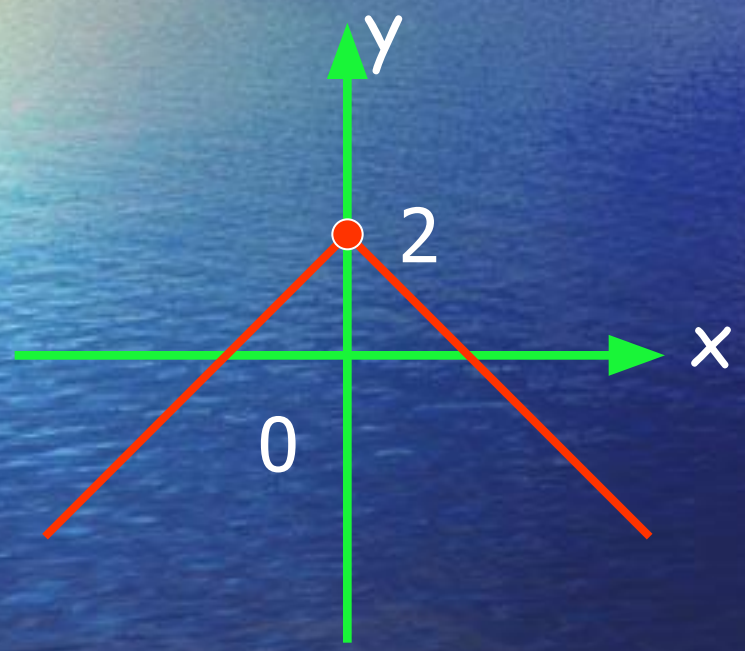

Вариант 2

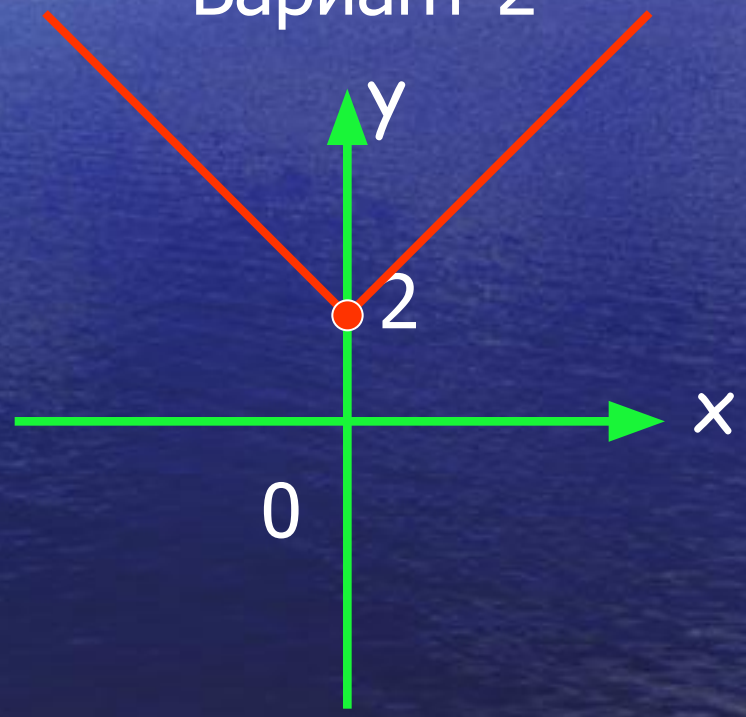

$y = -|x| + 2$

$y = |x| + 2$

Ответы

Вариант 1

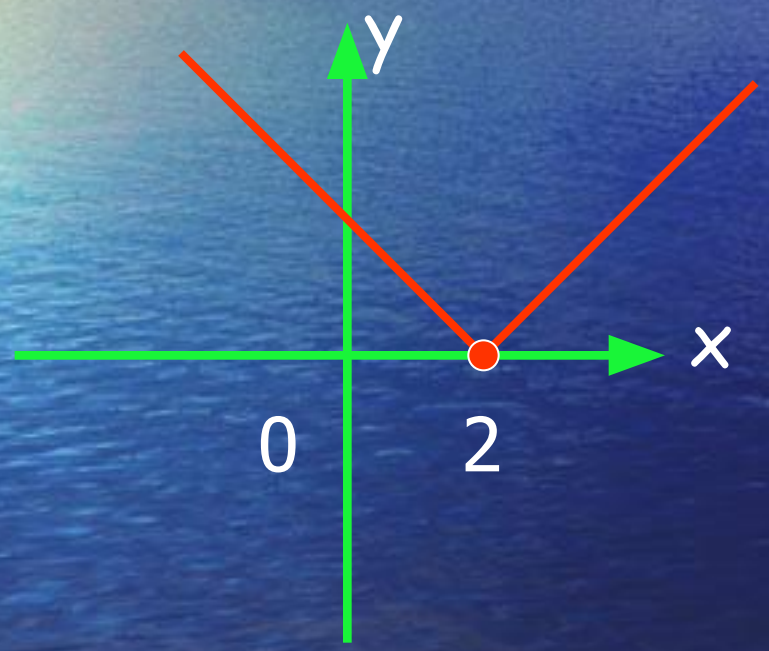

Вариант 2

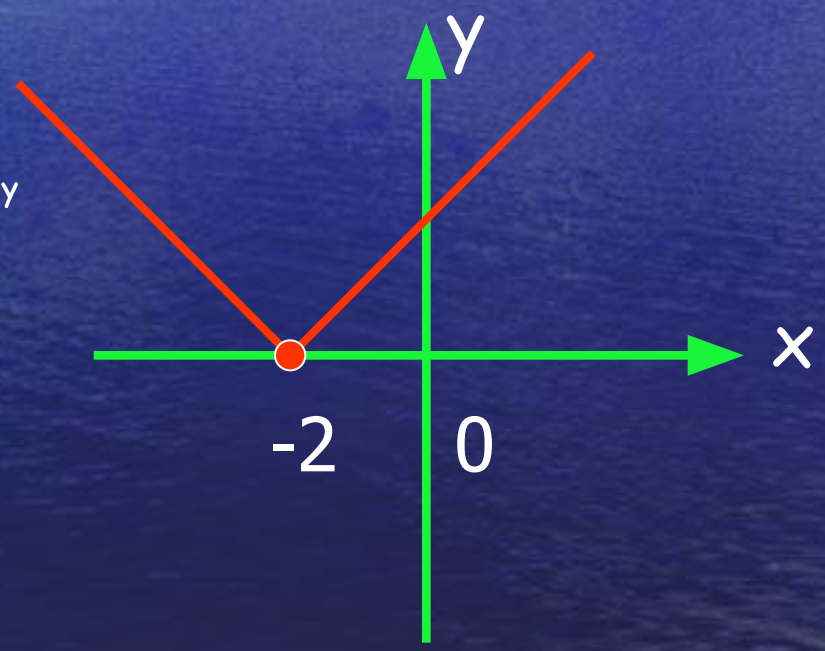

$y = |x - 2|$ $y = |x+2|$

Задание: Прочитайте графики функций

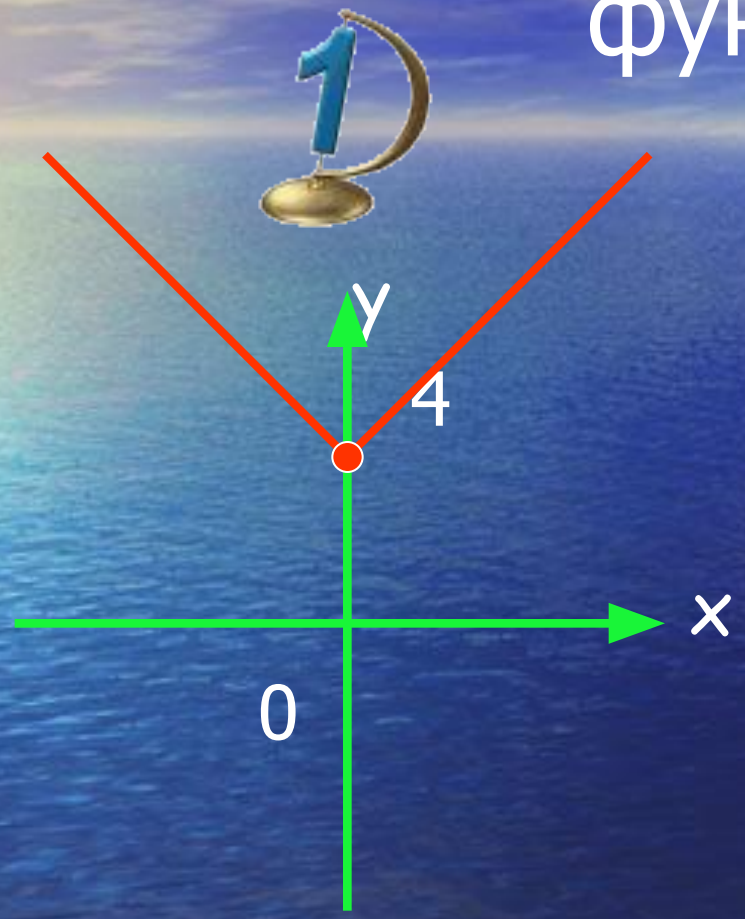

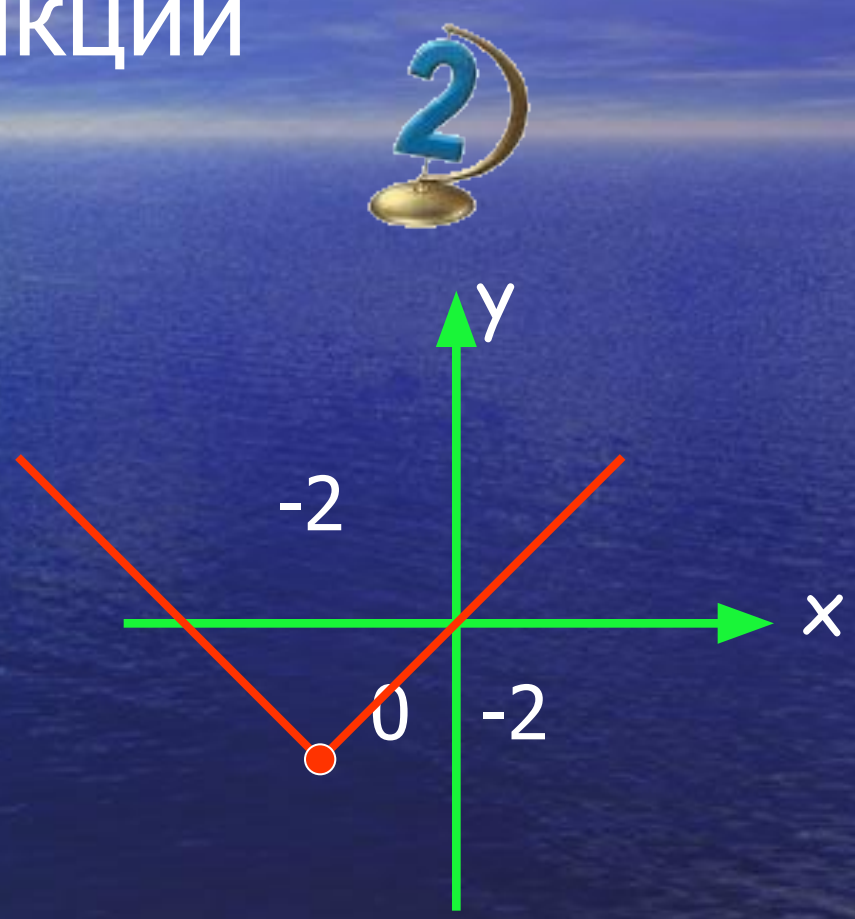

$y = |x| + 4$ $\quad$ $y = |x+2| - 2$

Задание: Прочитайте графики функций

3

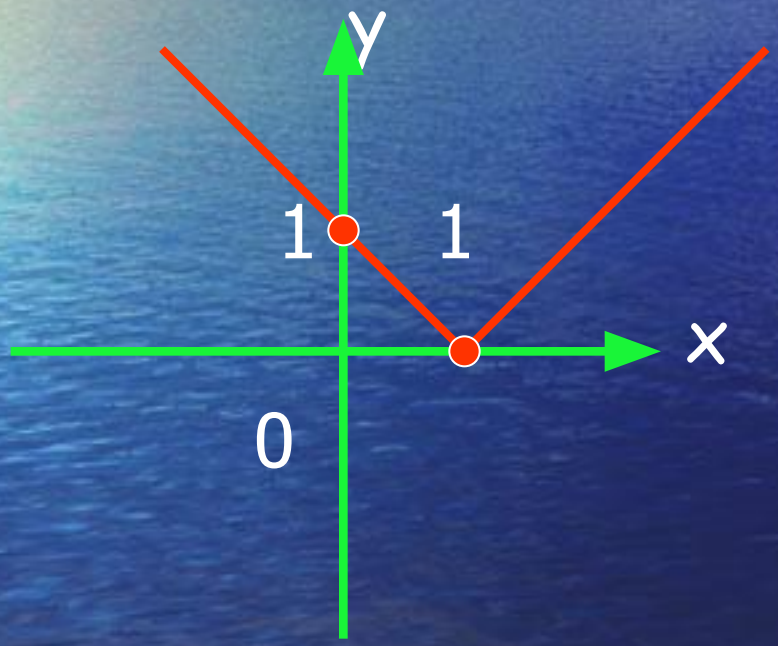

$y = |x - 1|$

4

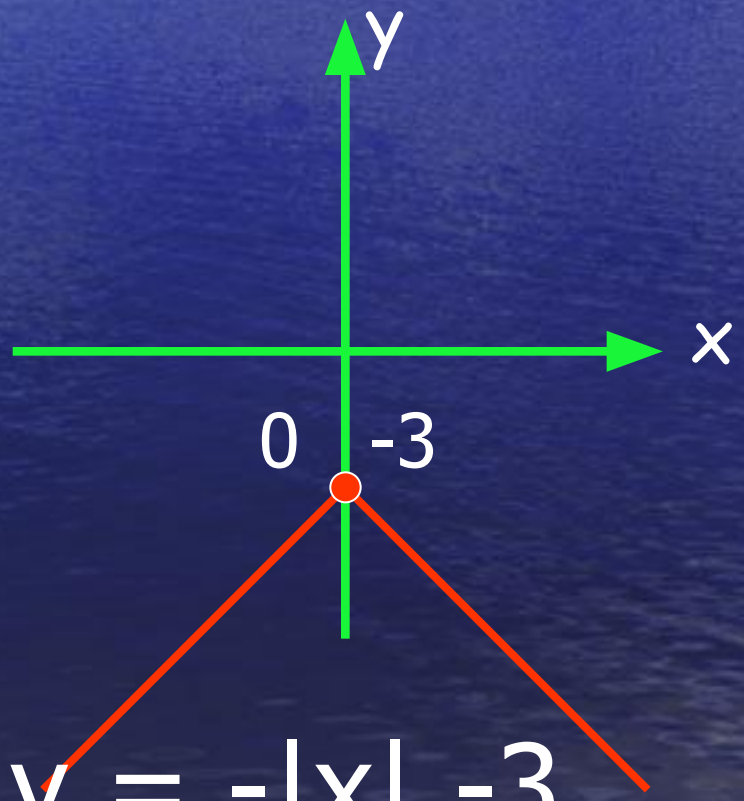

$y = -|x| - 3$

Квадратичная функция

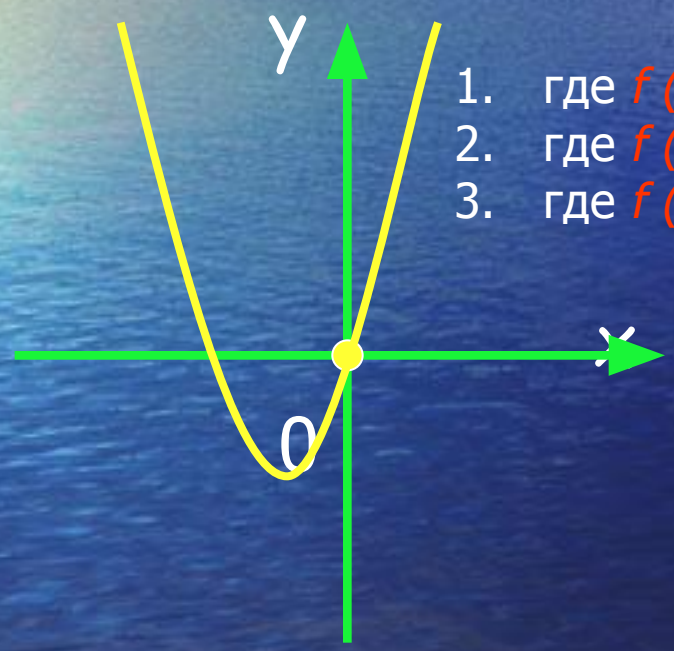

1.

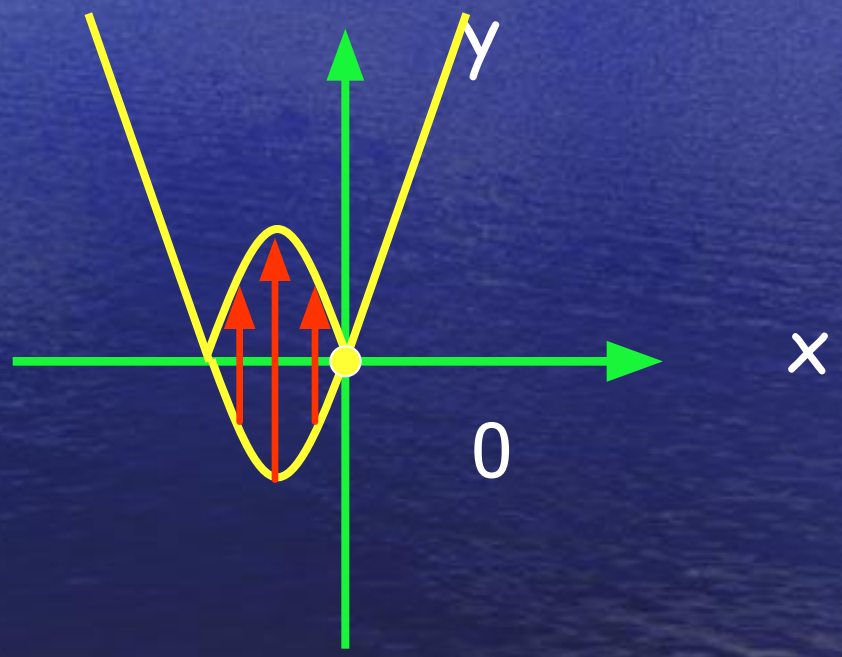

где $f(x) > 0$?
2. где $f(x) < 0$?
3. где $f(x) = 0$?

$y = f(x)$

$y = f(x)$

Самостоятельная работа

Постройте графики функций:

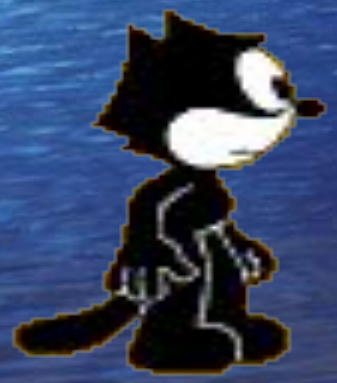

a) $y = |x^2|$, $y=|x^2|+5$

b) $y = |x^2 - 4|$

c) $y = |(x-3)^2 - 1|$

d) $y = |-(x+2)^2 + 3|$

1. $y = a x^2$
2. $y = a x^2 + c$
3. $y = a x^2 + bx + c$
4. $y = a (x+n)^2 + m$

Ответы:

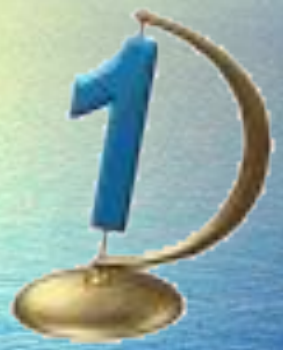

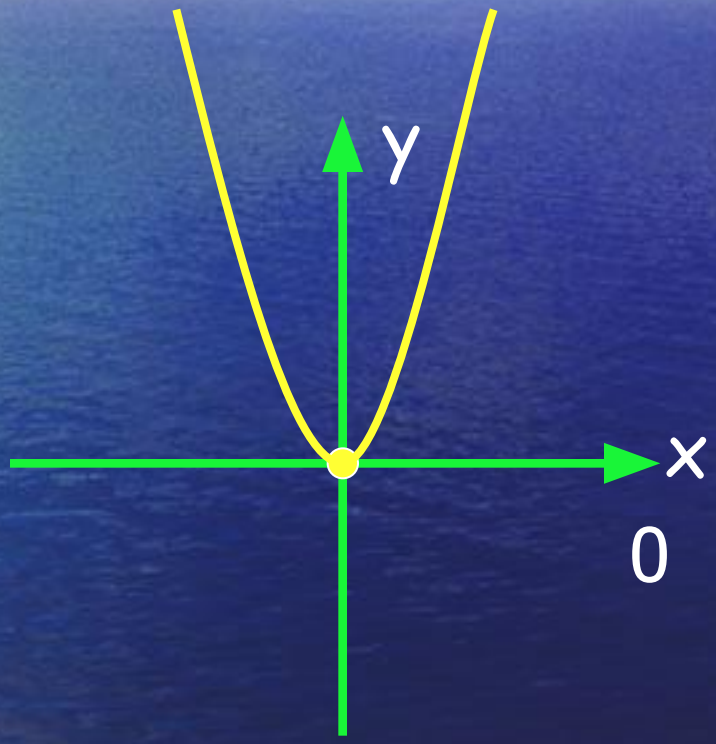

$$y = x^2$$

Ответы:

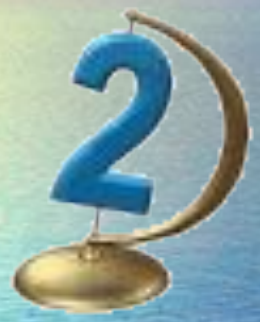

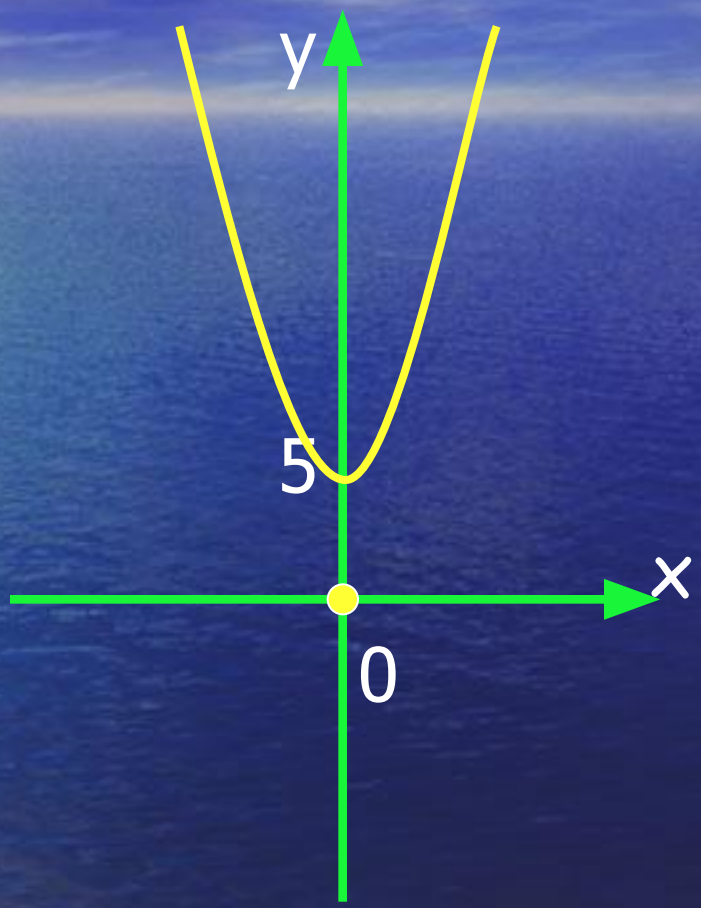

$$y = x^2 + 5$$

Ответы:

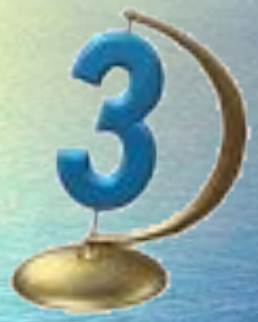

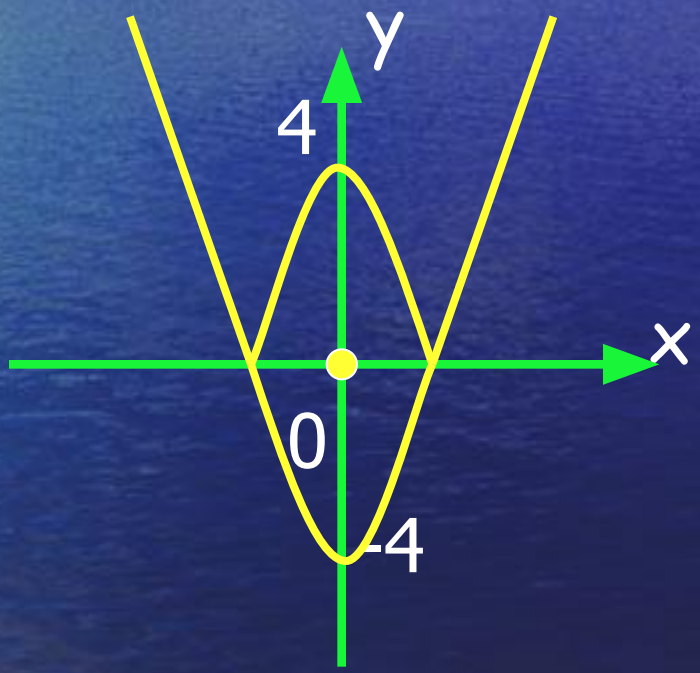

$$y = |x^2 - 4|$$

Ответы:

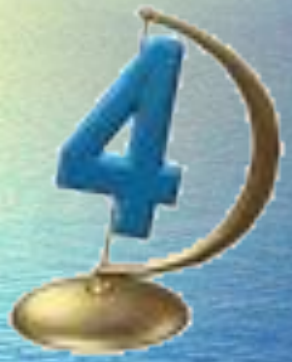

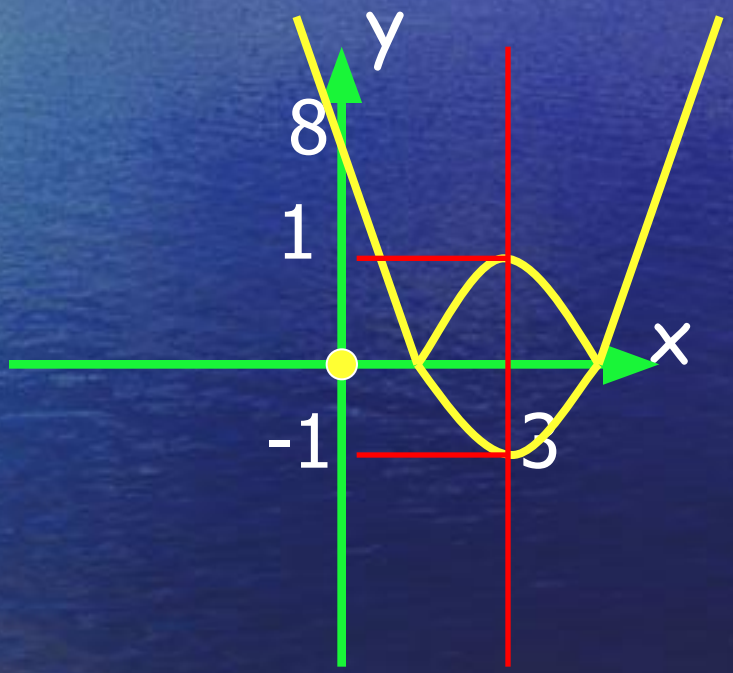

$$y = |(x-3)^2 - 1|$$

Ответы:

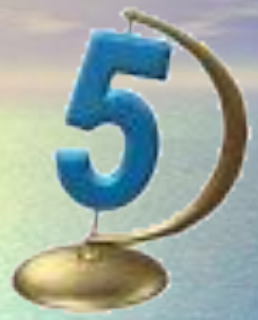

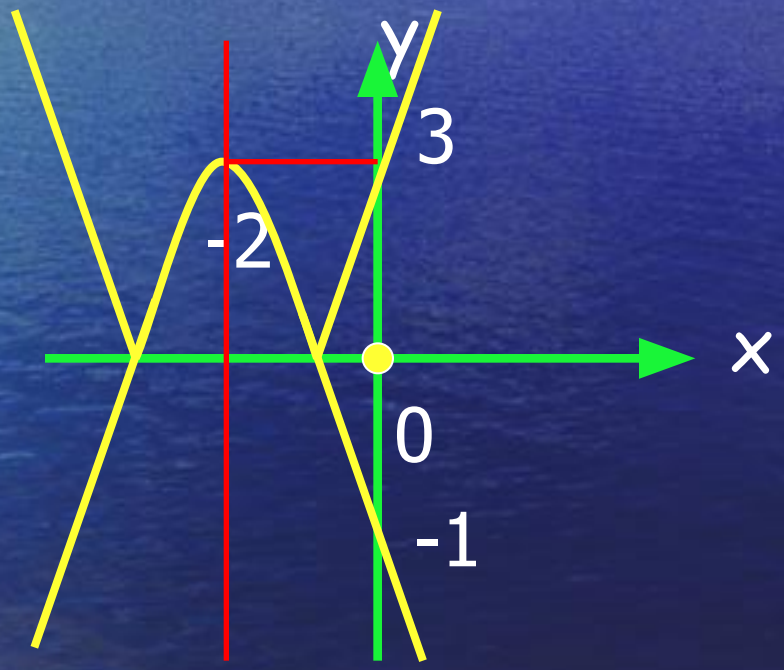

$$y = |-(x+2)^2 + 3|$$

Домашнее задание на следующий урок:

- Алимов: № 133;
- Макарычев: № 1209 (а;б)
- По желанию: Построить график функции:

У=|4- x^2 |; у=|х| x^2

Молодцы!

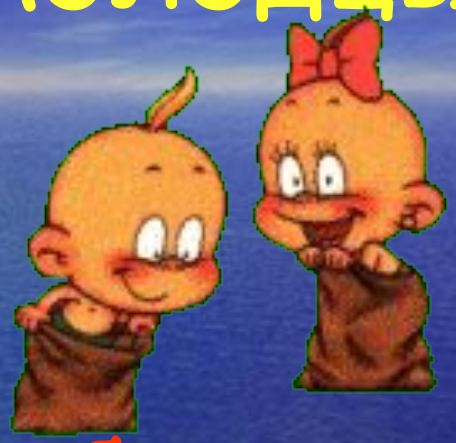

Спасибо за урок!

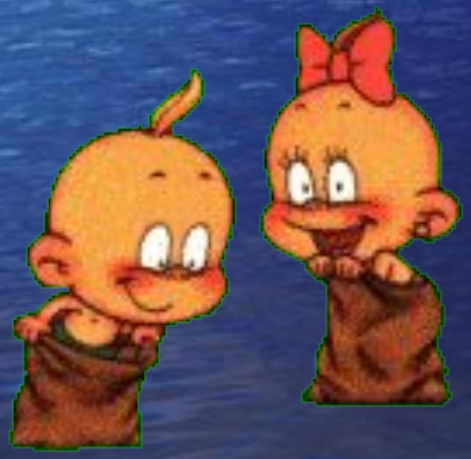

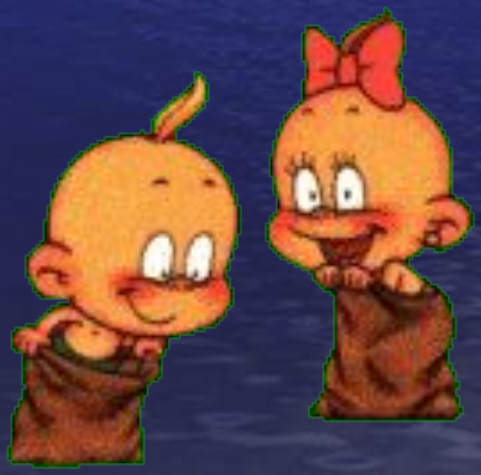

Литература:

- Алимов Ш.А. и др., Алгебра. Учебник для 8 класса., М., «Просвещение», 2002 г.
- Макарычев Ю.Н. и др., Алгебра. Учебник для 8 класса., М., «Просвещение», 2000 г.
- Жохов В.И. и др., Дидактические материалы по алгебре для 8 класса., М., «Просвещение», 1999 г.