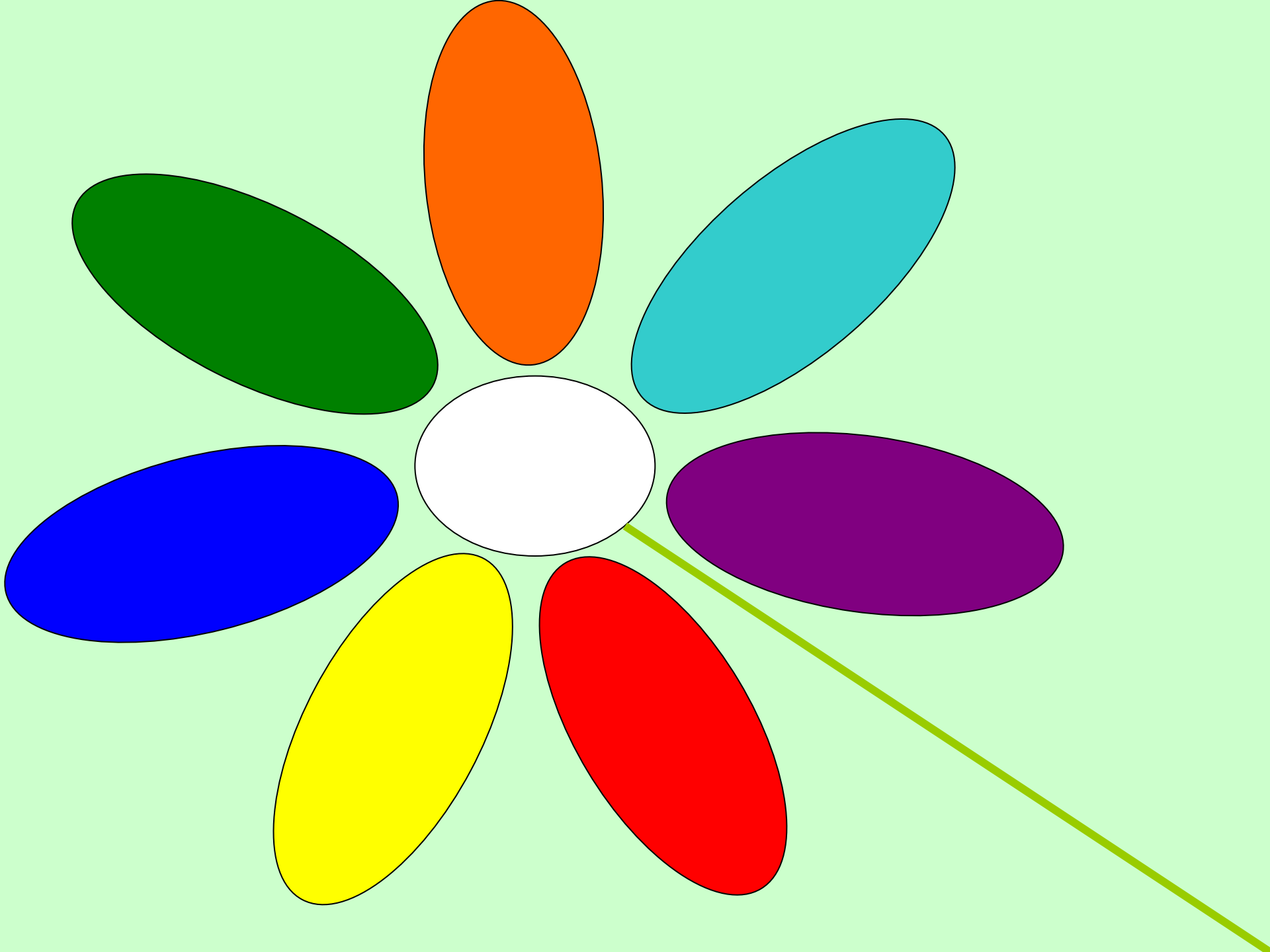

Устный счет

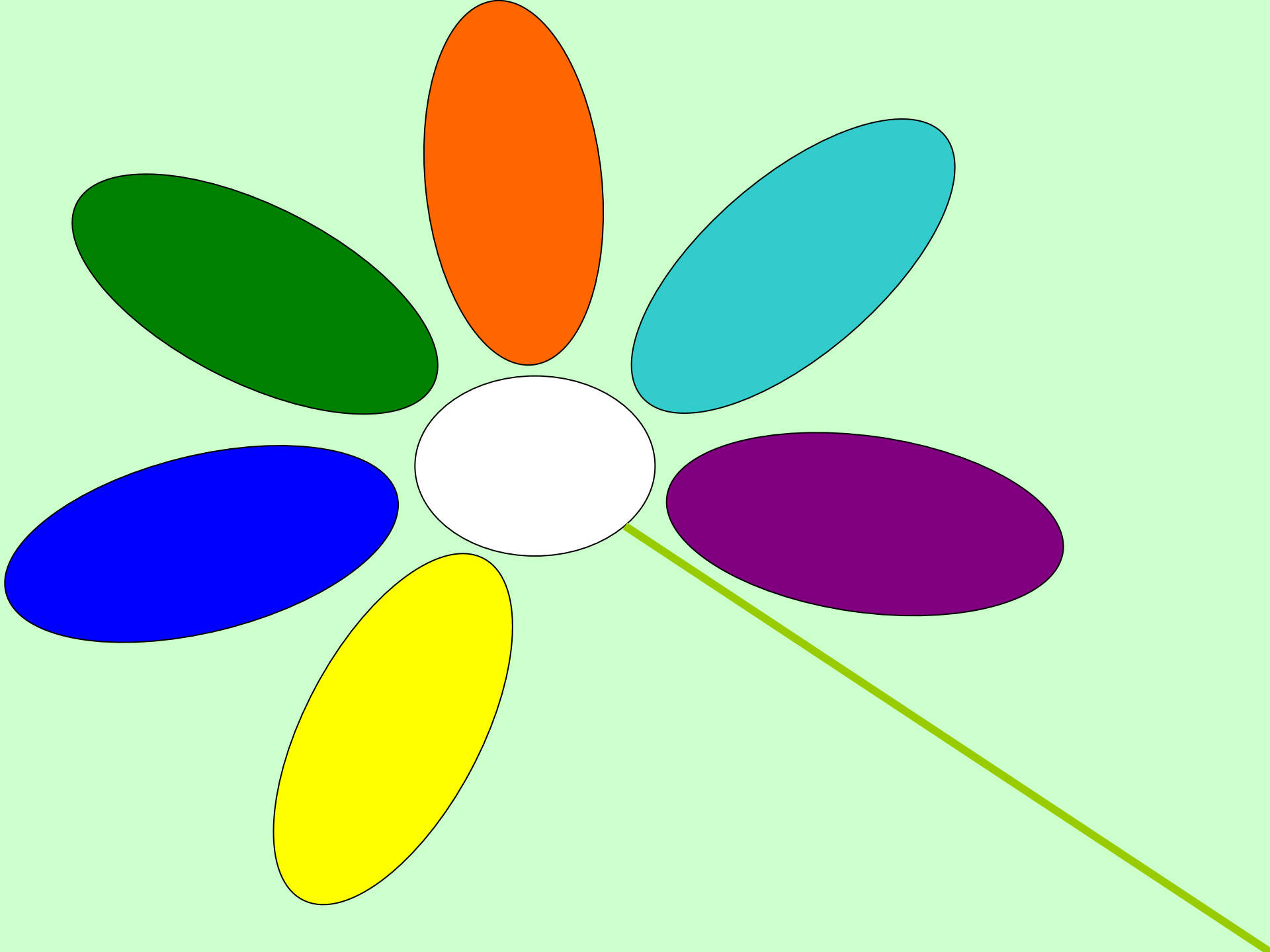

70 см 97 см^2 7050 43000 м 4м^2 700мм

600 дм 25 м^2 43 км 40000 см^2 60м 2500 дм^2
78 м 9700 мм^2

Вырази в миллиметрах

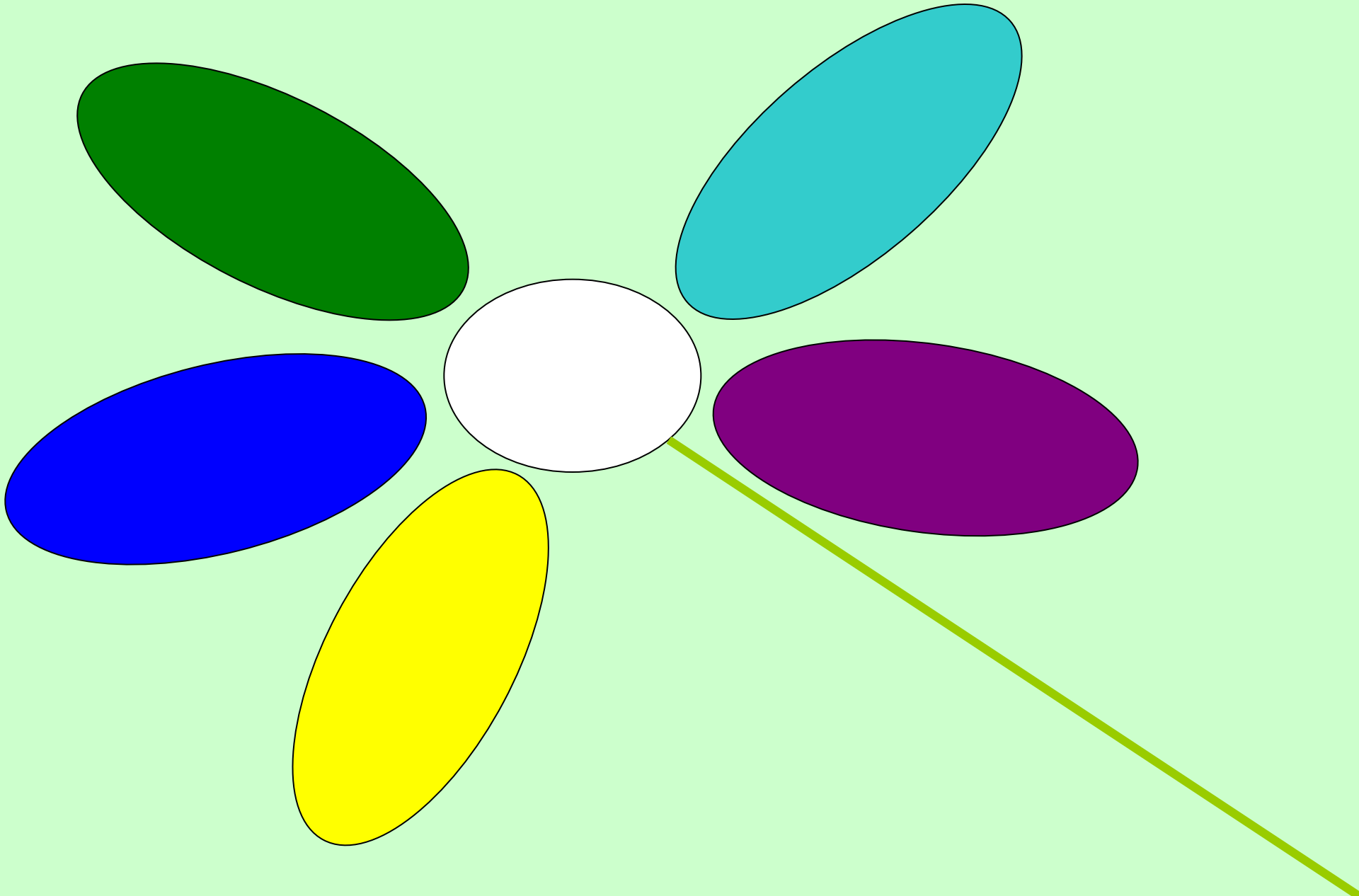

100 см 5 мм = … мм

37 см 8мм = … мм

207 см 3 мм = … мм

575 см = … мм

27дм = … мм

3дм 4 см = … мм

Сравнение величин

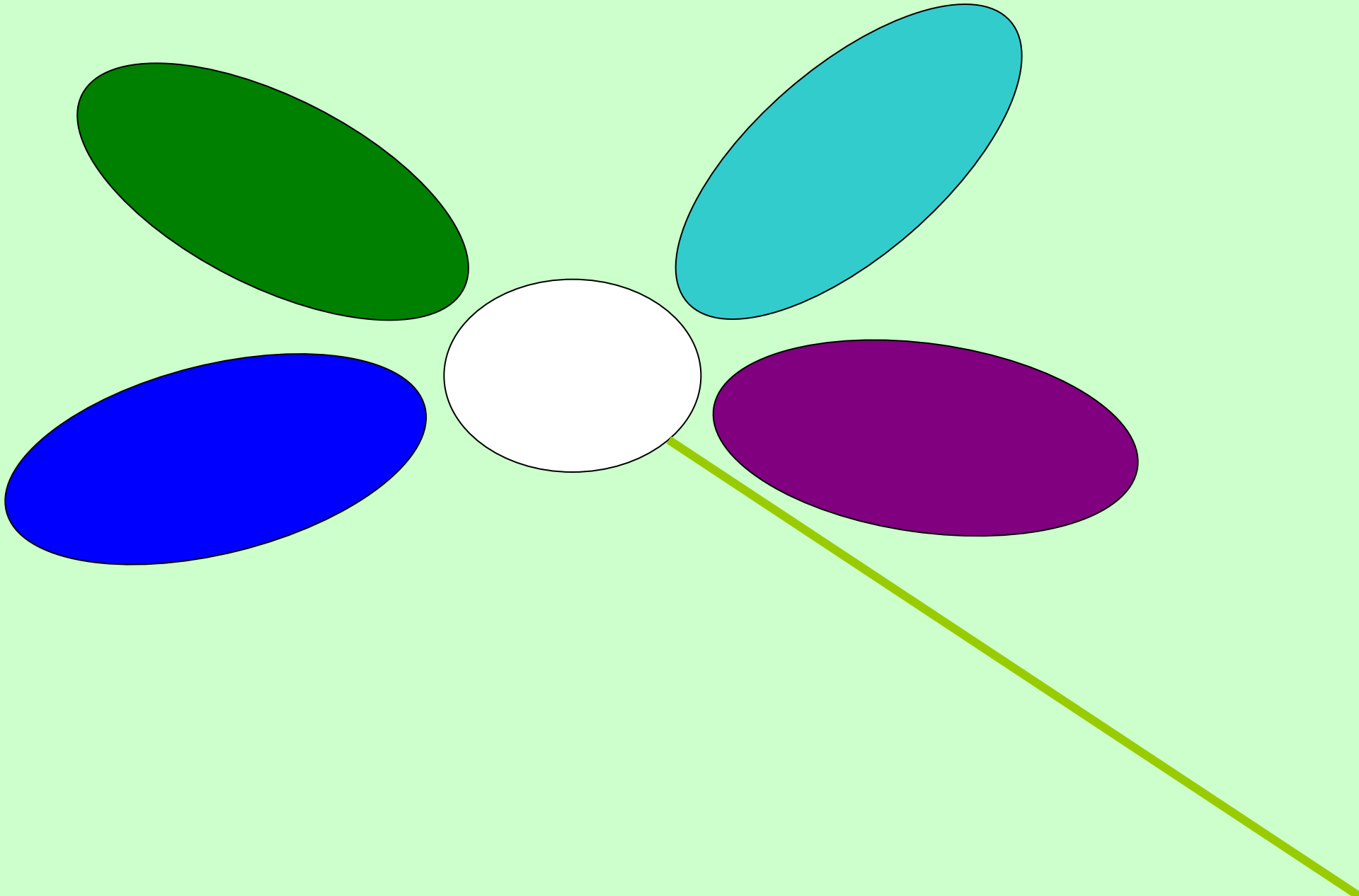

7300 м … 73 км

83 мм … 8 см

35 м … 350 дм

480 см … 49 дм

540 дм … 53 м

26 км … 26000 м

Работаем в парах

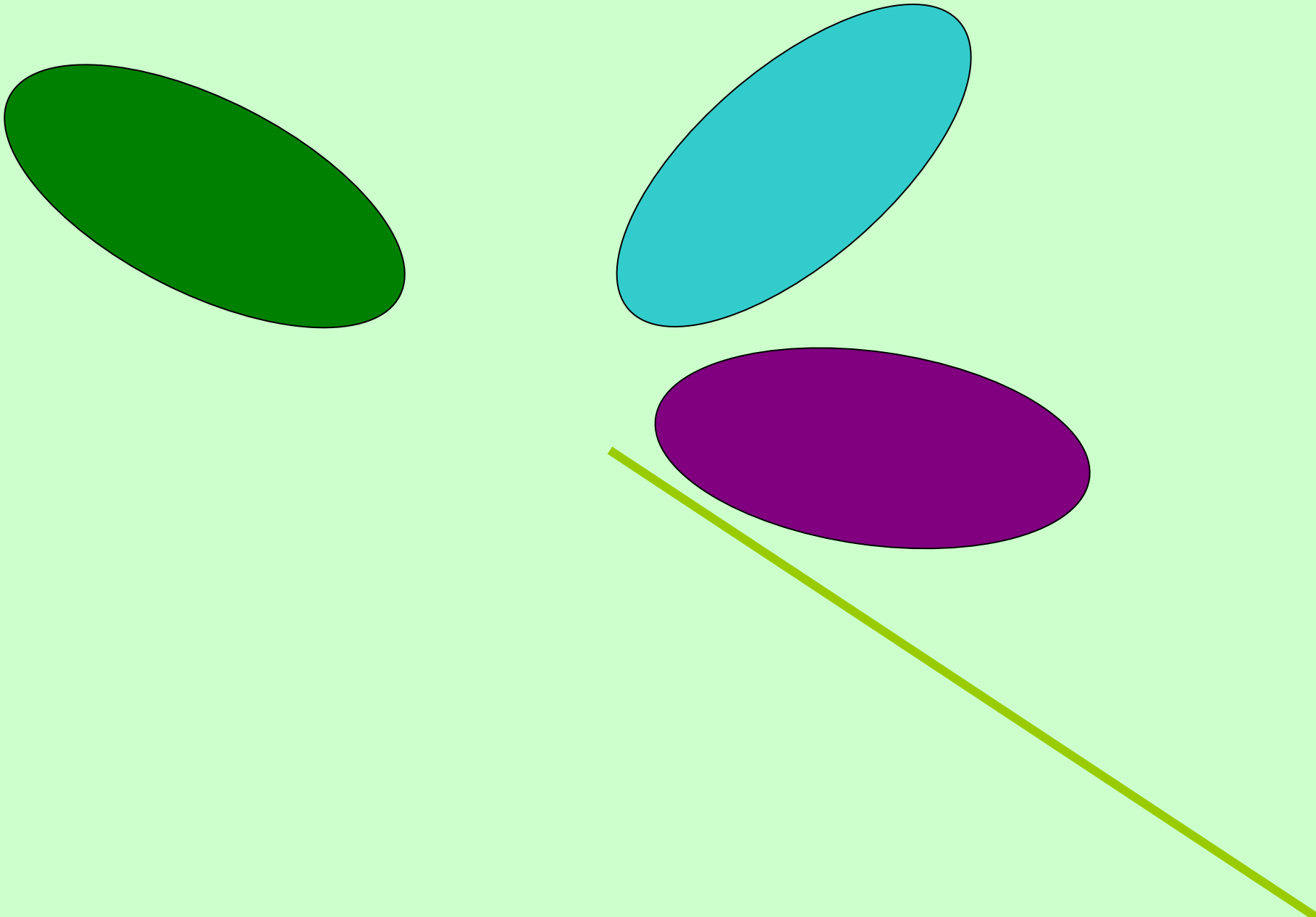

Сложение и вычитание с именованными числами

I вариант

1) 6 см 2 мм **2) 28 см 3 мм**

3) 56 см 6 мм **4) 386 см 8 мм**

II вариант

1) 83 см 8 мм **2) 49см 3 мм**

3) 19 см 5 мм **4) 598 см 6 мм**

Работа с учебником

Задача №299

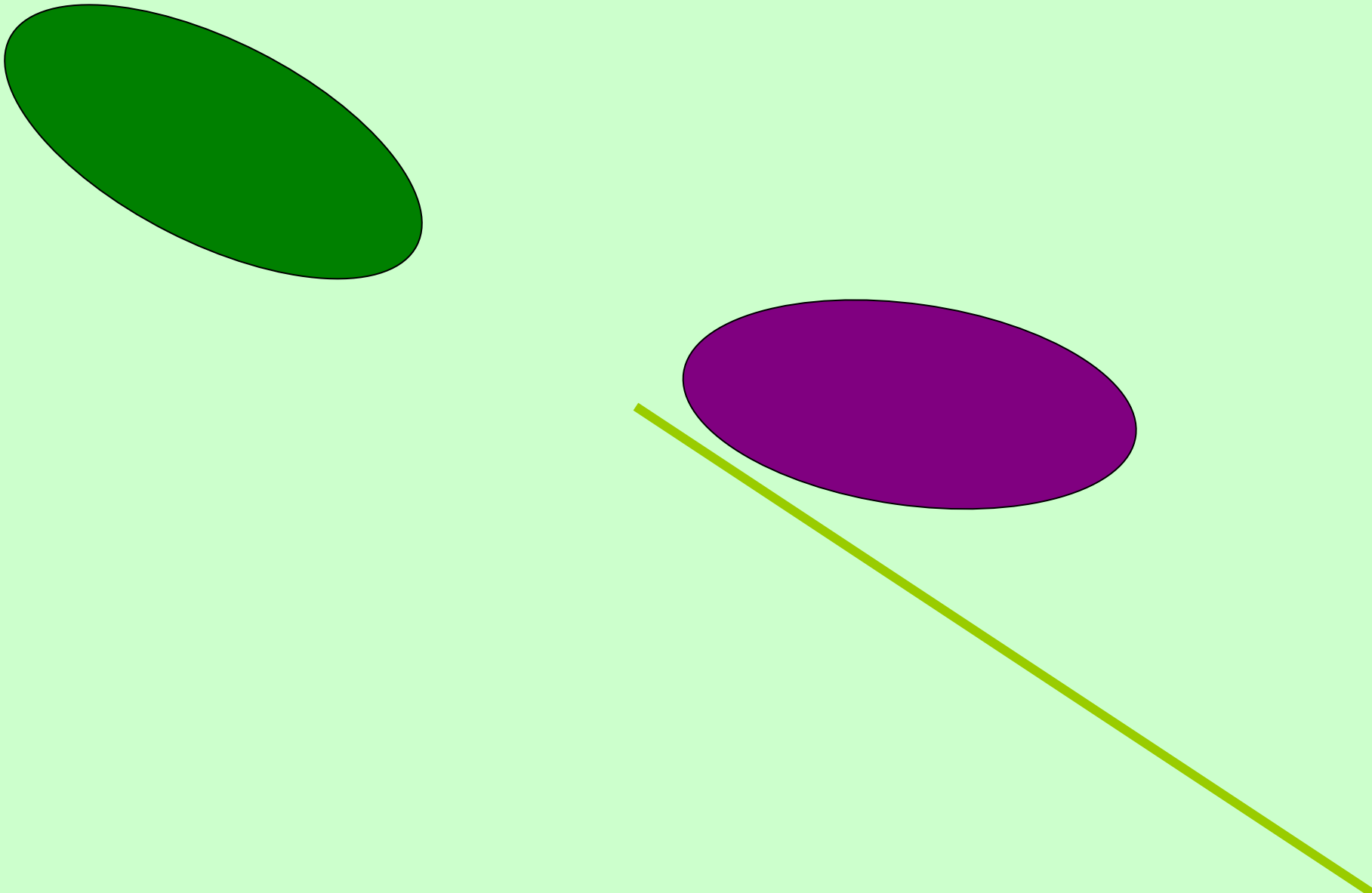

Самостоятельная работа

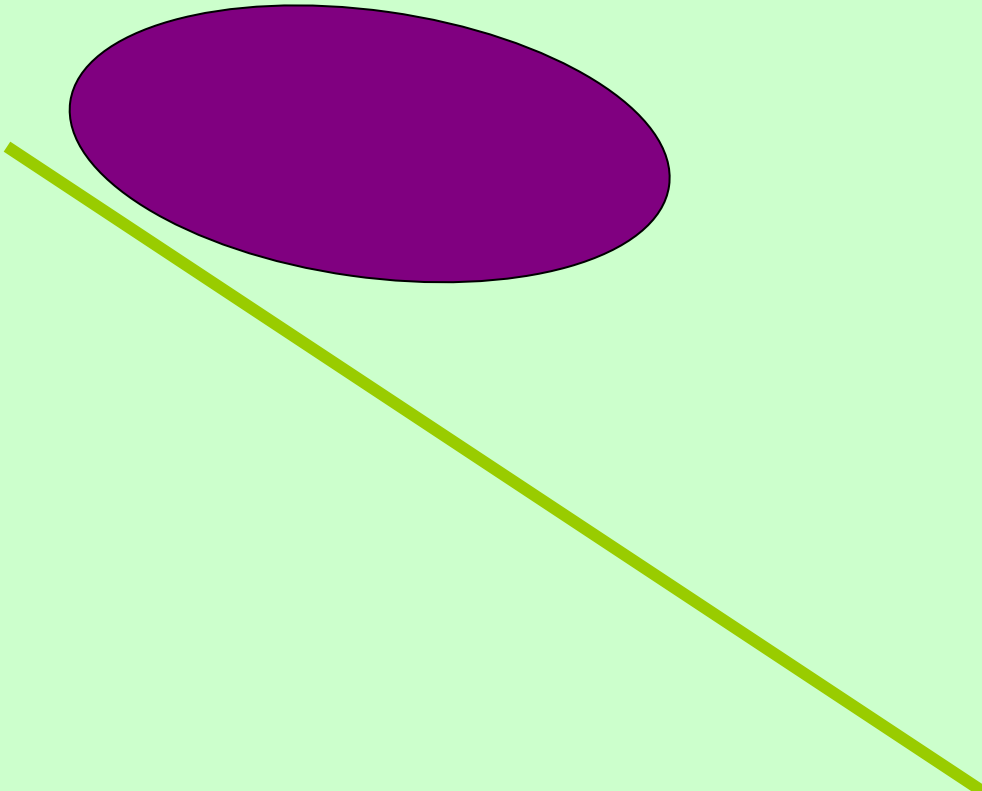

разноуровневые задания

Легкий

Средний

Сложный

Домашнее задание

Стр. 96 № 300, № 302

Спасибо вам ребята!

Желаю успехов!