Тема урока:

Параллельное и последовательное соединения

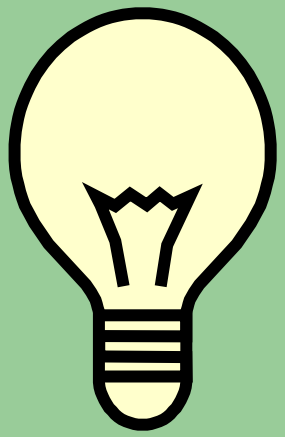

Цель урока:

научиться решать задачи по данной теме

Изображение параллельного и последовательного соединений

а)

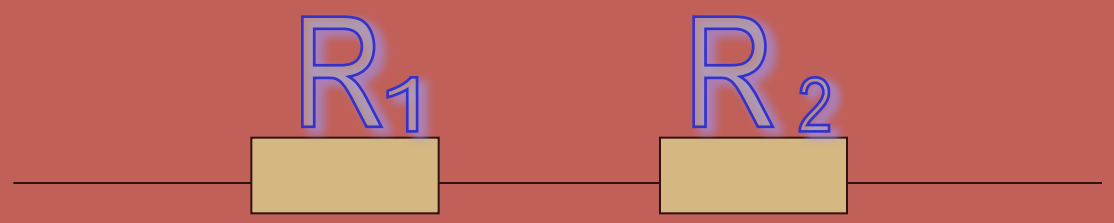

последовательное

б)

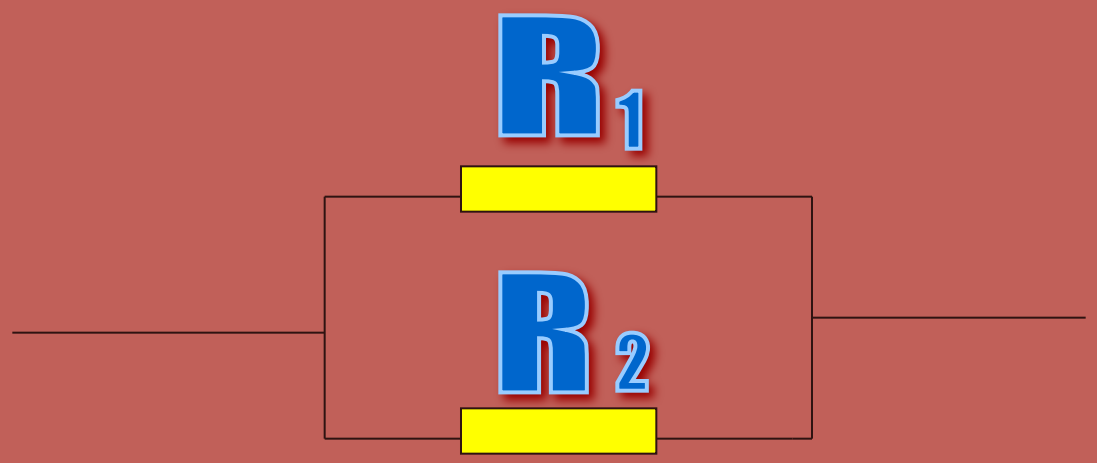

параллельное

Формулы

а) последовательное

$I = I_1 = I_2$ $U = U_1 + U_2$

$R = R_1 + R_2$

б) параллельное

$I = I_1 + I_2$ $U = U_1 = U_2$

$1/R = 1/R_1 + 1/R_2$

Определить правильность соединений

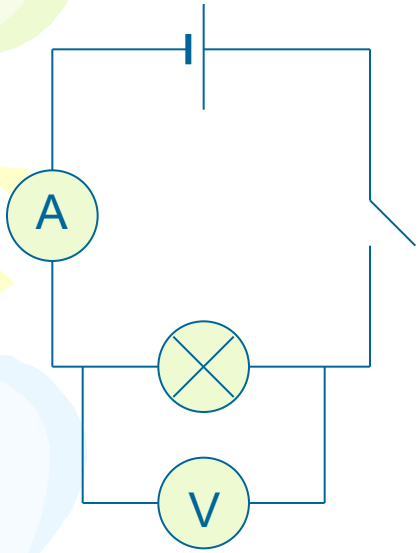

Да

1

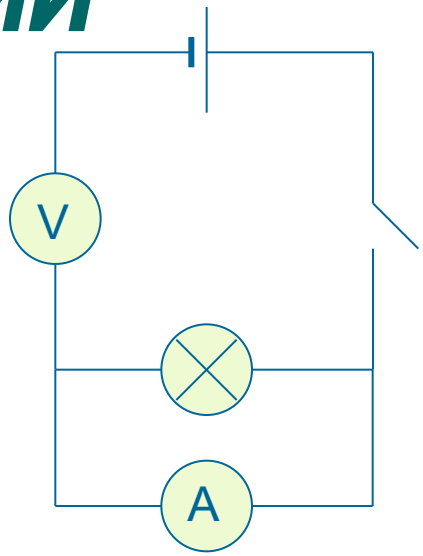

Нет

2

3

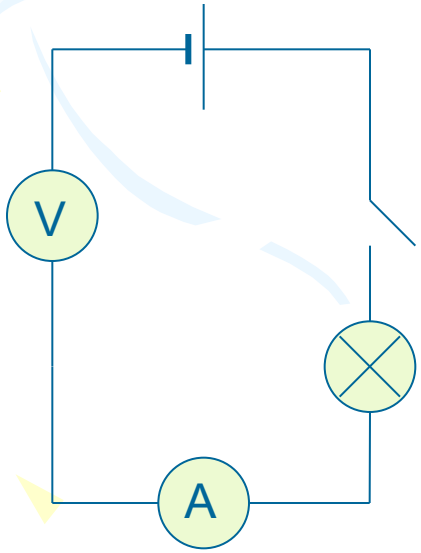

Нет

4

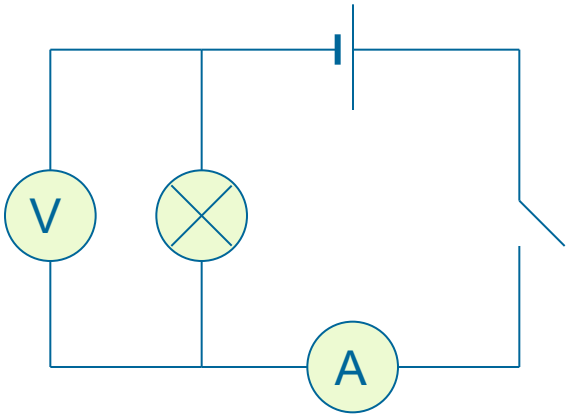

Да

Задача 1

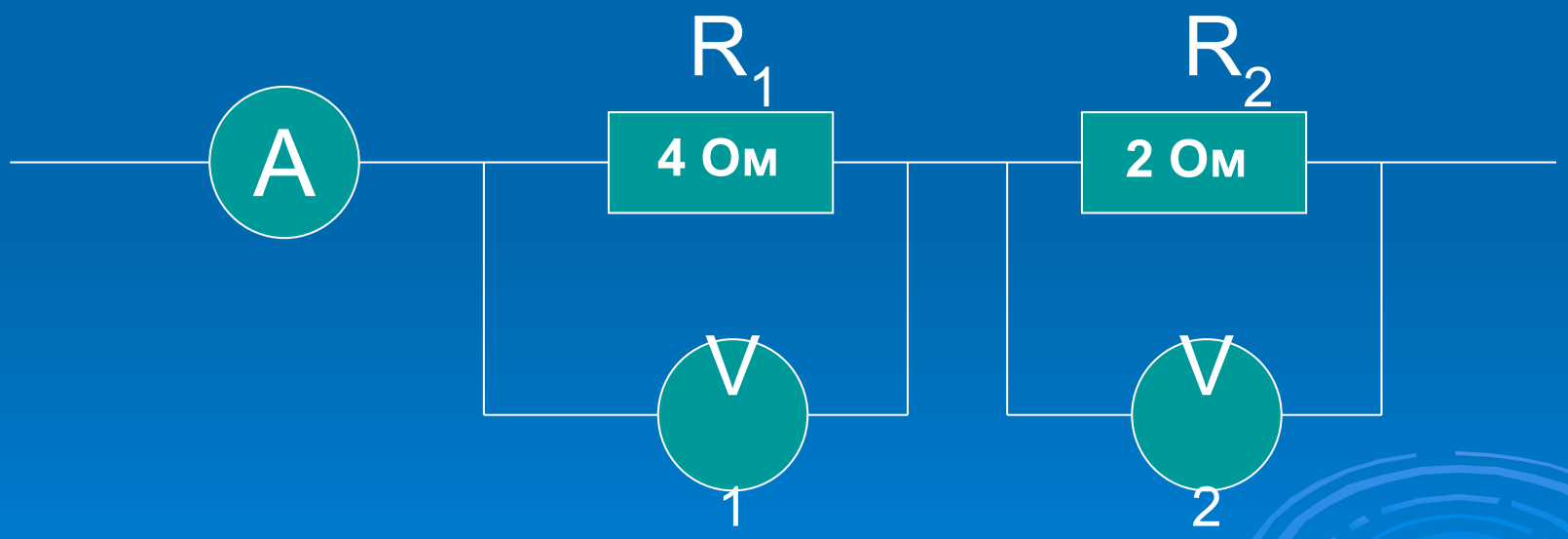

Каковы показания вольтметров, если амперметр показывает 1,5 А ?

Дано:

$R_1 = 4$ Ом

$R_2 = 2$ Ом

$I = 1{,}5$ А

U_1 - ?

U_2 - ?

Решение

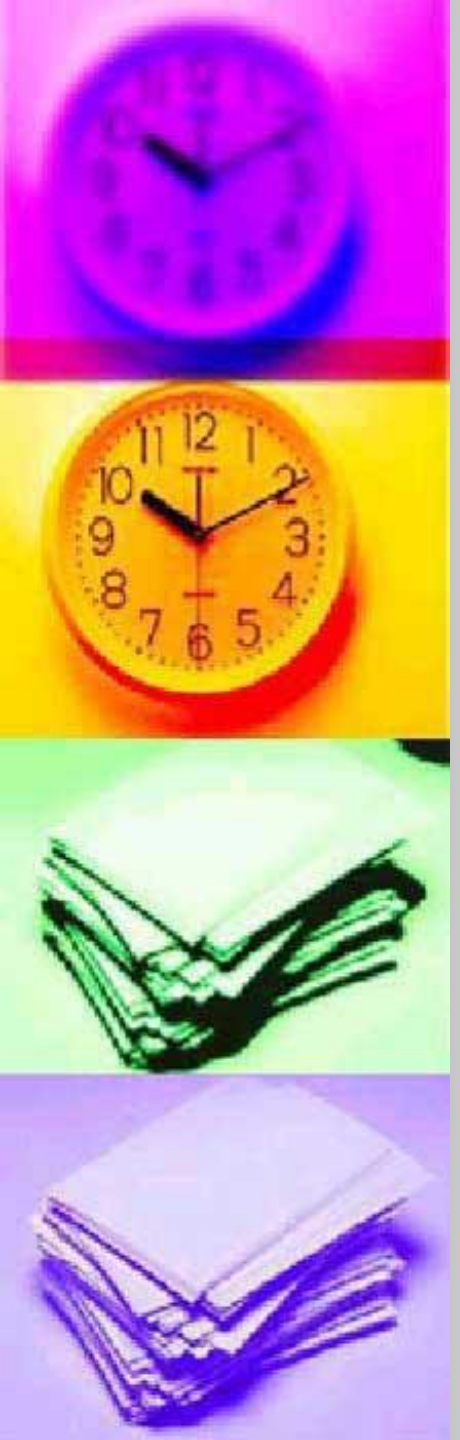

$I_{общ} = I_1 = I_2$

П ция

и е
t
н и к и

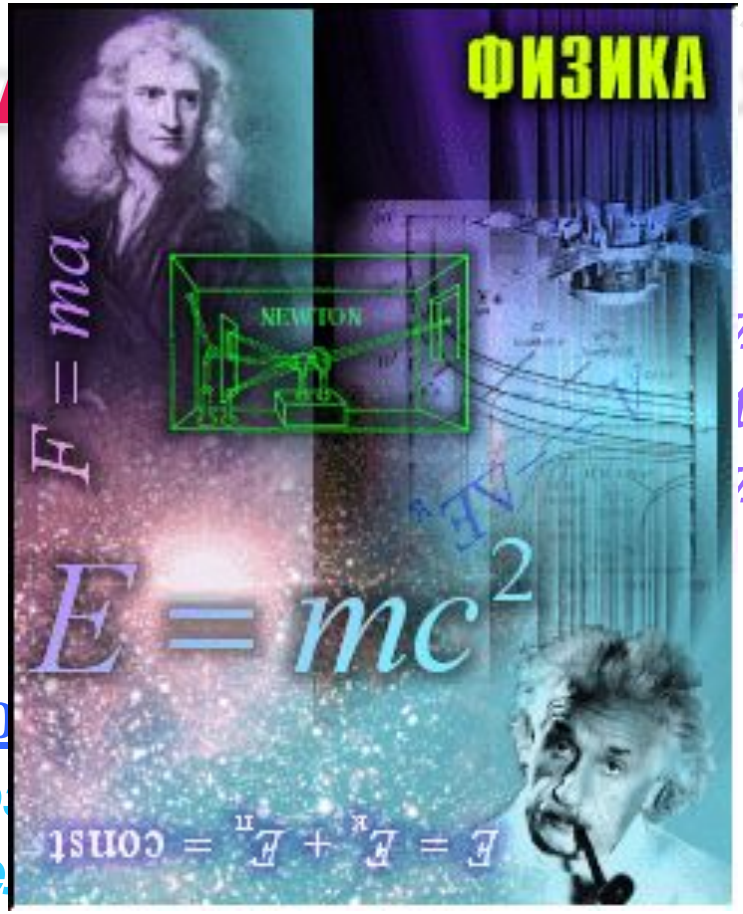

Выпо
Моро
учите
МОУ «Дубровская сш № 21»