Аксиомы стереометрии

Геометрия. Урок № 1
10 класс

Евклид

Если теорему так и не смогли доказать, она становится аксиомой

Николаева Валентина Васильевна,
учитель математики

Геометрия

Планиметрия

Стереометрия

stereos - *телесный, твердый, объемный, пространственный*

metreo - *измерять*

Стереометрия

Раздел геометрии, в котором изучаются свойства фигур в пространстве

Основные фигуры в пространстве:

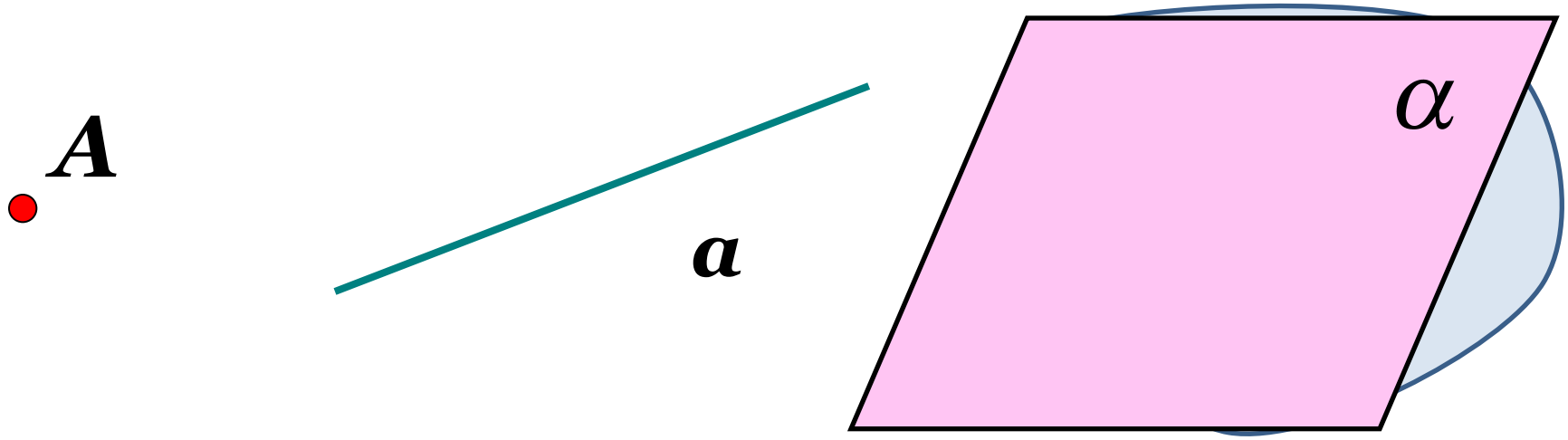

Точка	Прямая	Плоскость

Обозначение основных фигур в пространстве:

точка $A, B, C, \ldots$

прямая $a, b, c, \ldots$

или

$AB, BC, CD, \ldots$

плоскость $\alpha, \beta, \gamma, \ldots$

Геометрические тела:

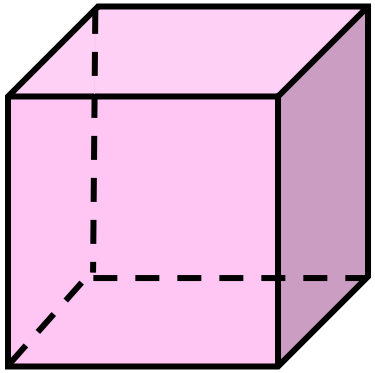

Куб

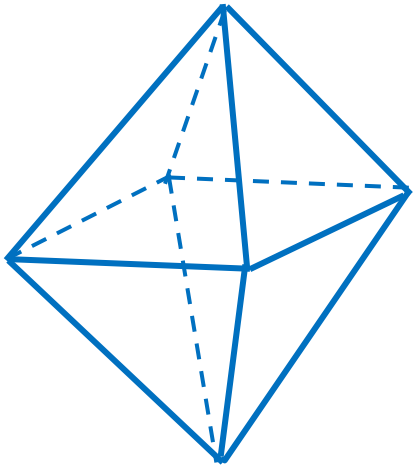

Октаэдр

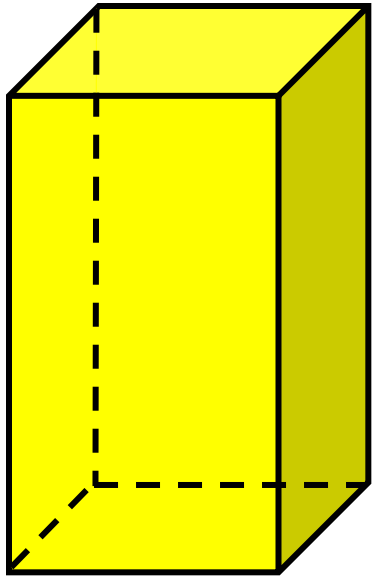

Параллелепипед

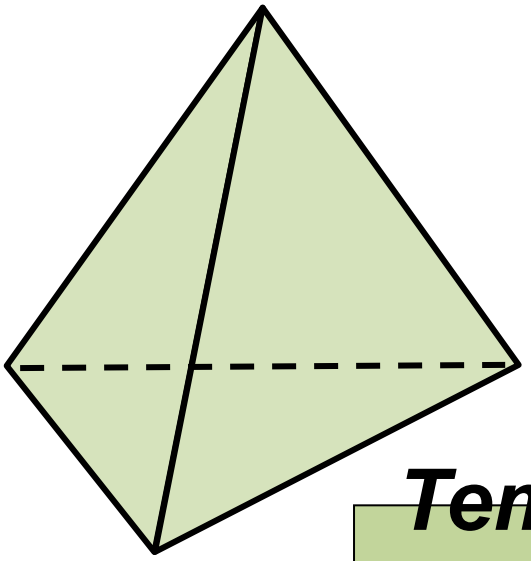

Тетраэдр

Геометрические тела:

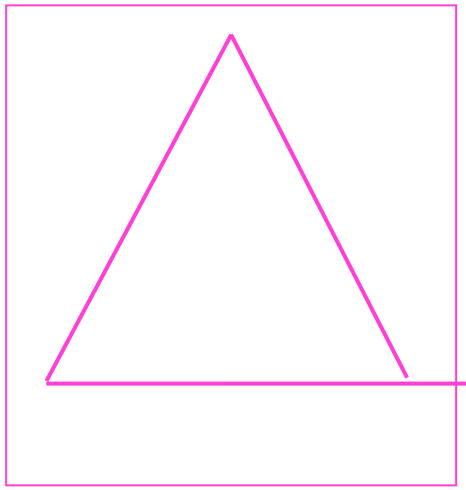

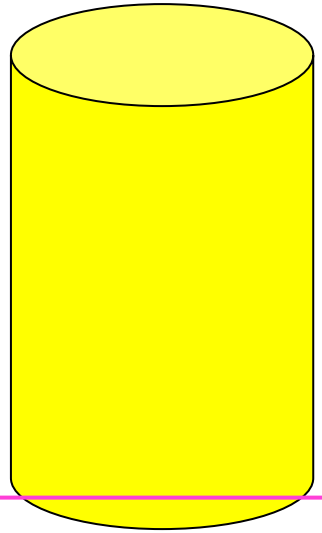

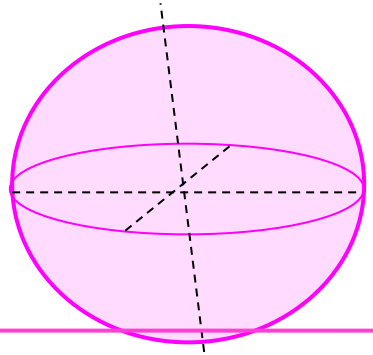

Конус

Цилиндр

Шар

Геометрические понятия:

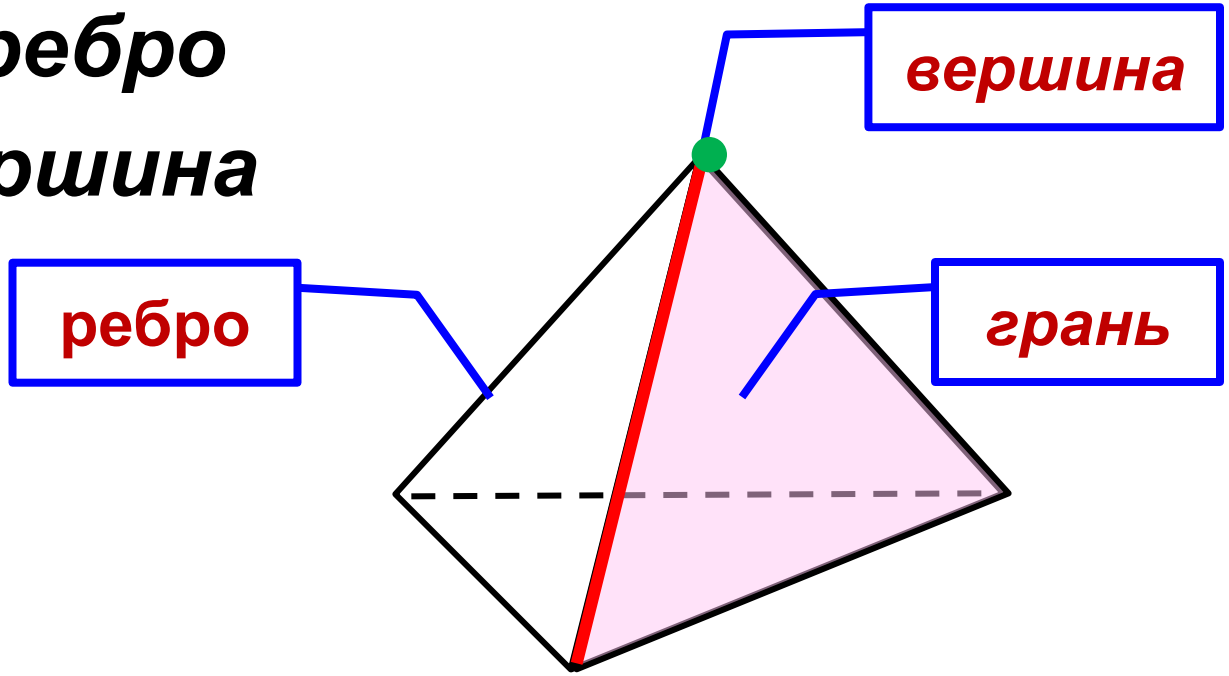

- *Плоскость – грань*
- *Прямая – ребро*
- *Точка – вершина*

Аксиома

(от греч. ἀξίωμα – принятие положения)

- исходное положение научной теории, принимаемое без доказательства -

"Так называемые аксиомы математики - это те немногие мыслительные определения, которые необходимы в математике в качестве исходного пункта"

Ф. Энгельс

Аксиомы стереометрии

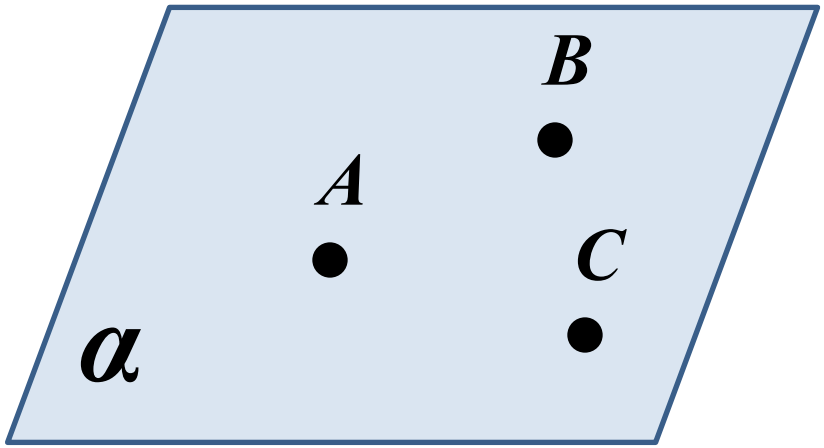

А1. Через любые три точки, не лежащие на одной прямой, проходит плоскость, и притом только одна

Аксиомы стереометрии

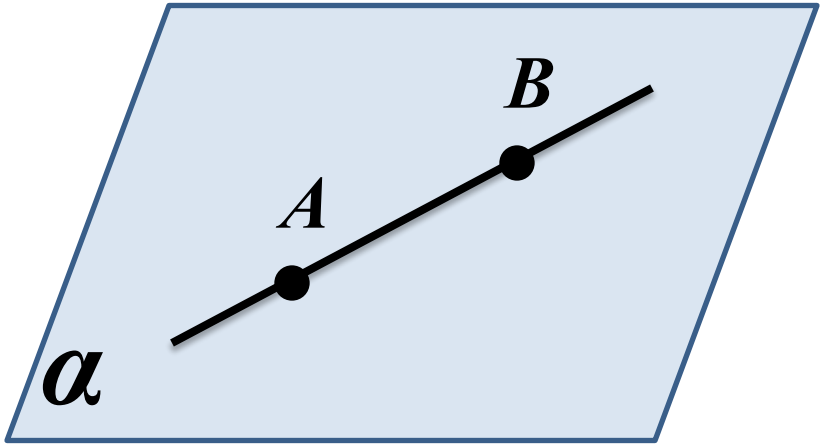

А2. Если две точки прямой лежат в плоскости, то все точки прямой лежат в этой плоскости

Аксиомы стереометрии

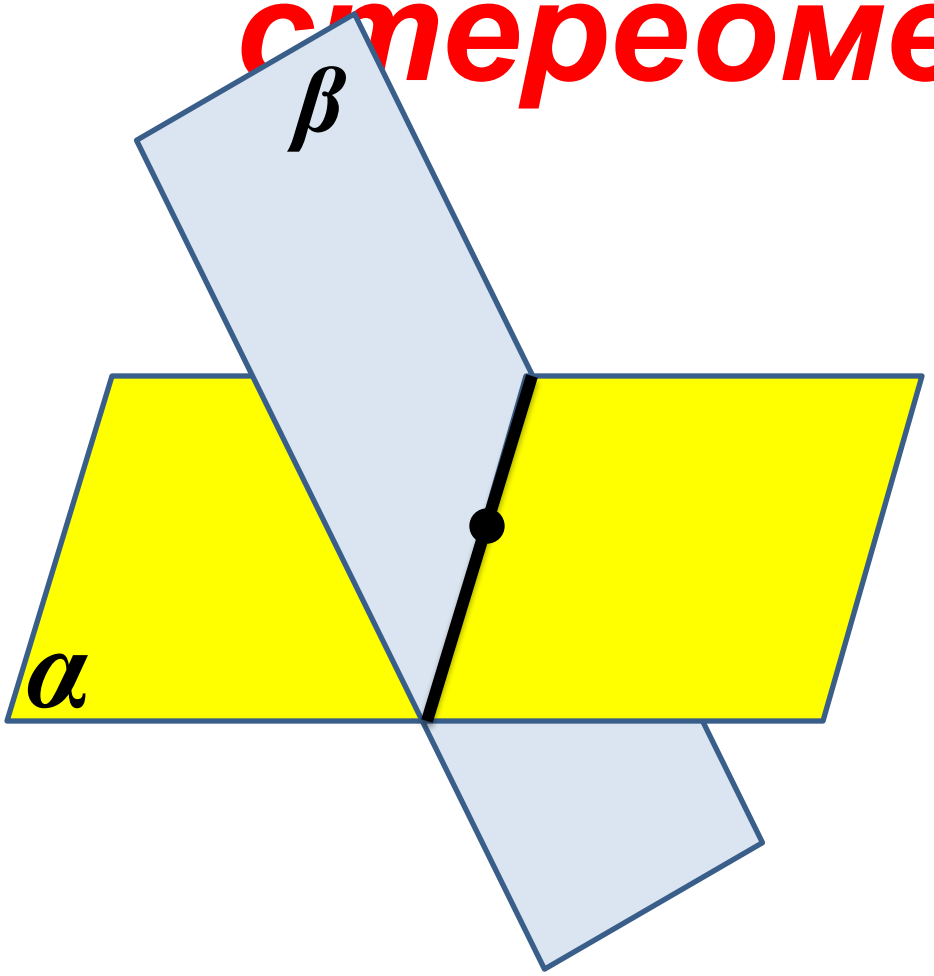

А3. Если две плоскости имеют общую точку, то они имеют общую прямую, на которой лежат все общие точки этих плоскостей

Аксиомы стереометрии описывают:

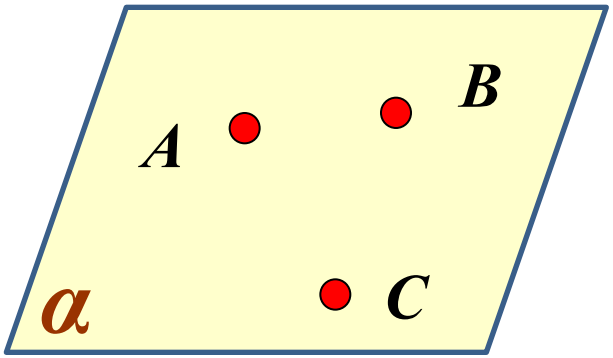

A1

Способ задания плоскости

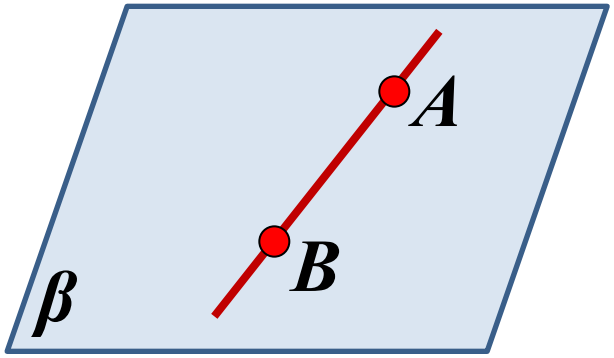

A2

Взаимное расположение прямой и плоскости

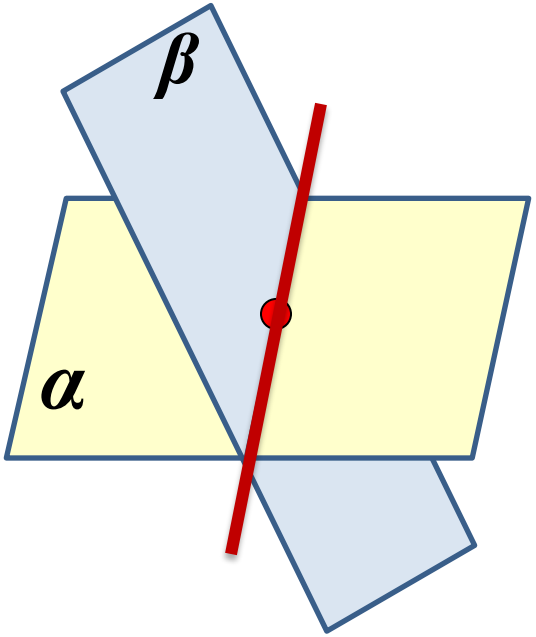

A3

Взаимное расположение плоскостей

Взаимное расположение прямой и плоскости

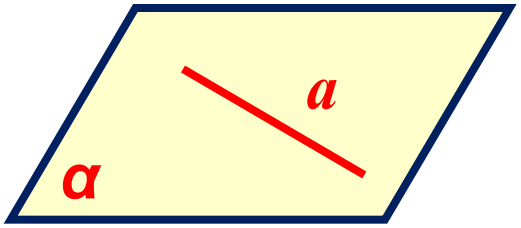

Прямая лежит в плоскости

$a \subset \alpha$

Множество общих точек

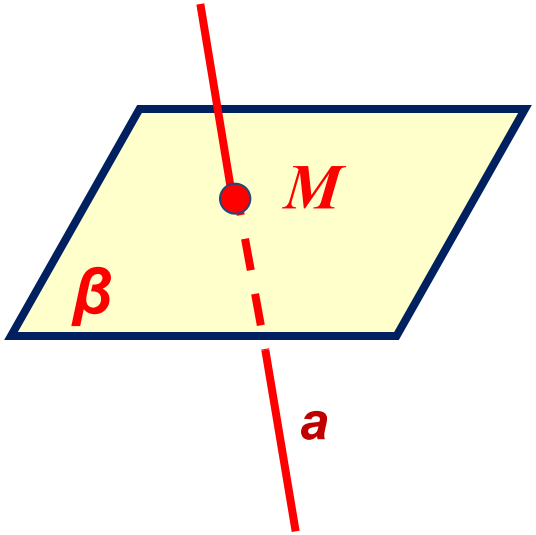

Прямая пересекает плоскость

$a \cap \beta = M$

Единственная общая точка

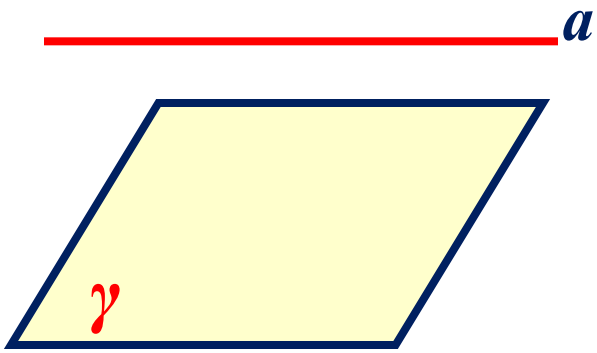

Прямая не пересекает плоскость

$a \not\subset \gamma$

Нет общих точек

Прочитайте чертеж

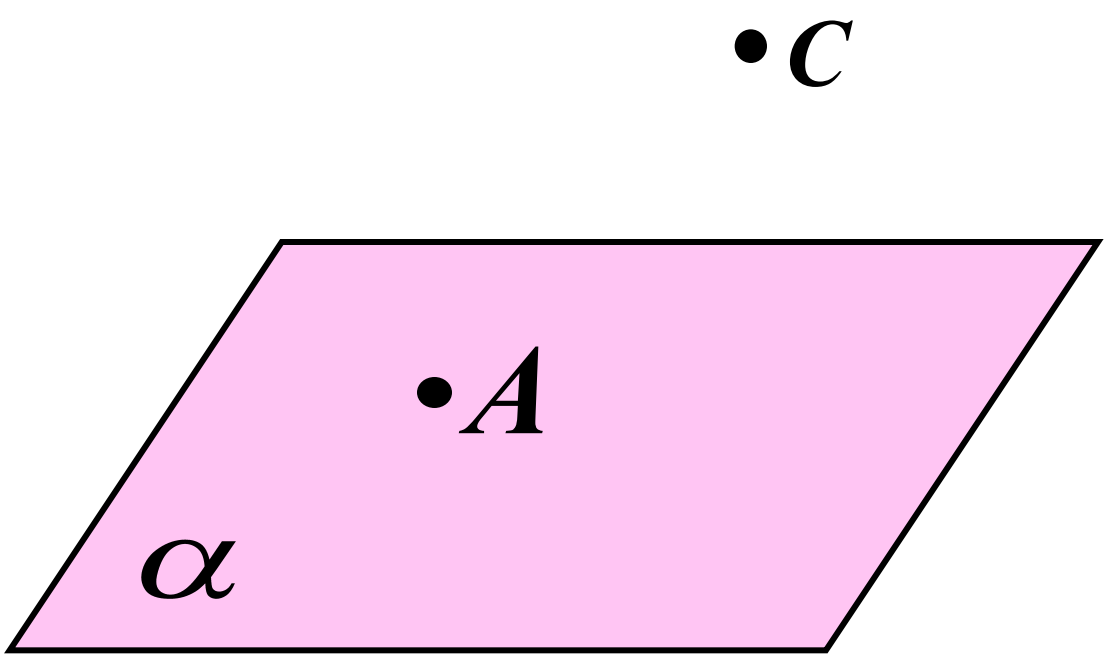

$A \in \alpha$

$C \notin \alpha$

Прочитайте чертеж

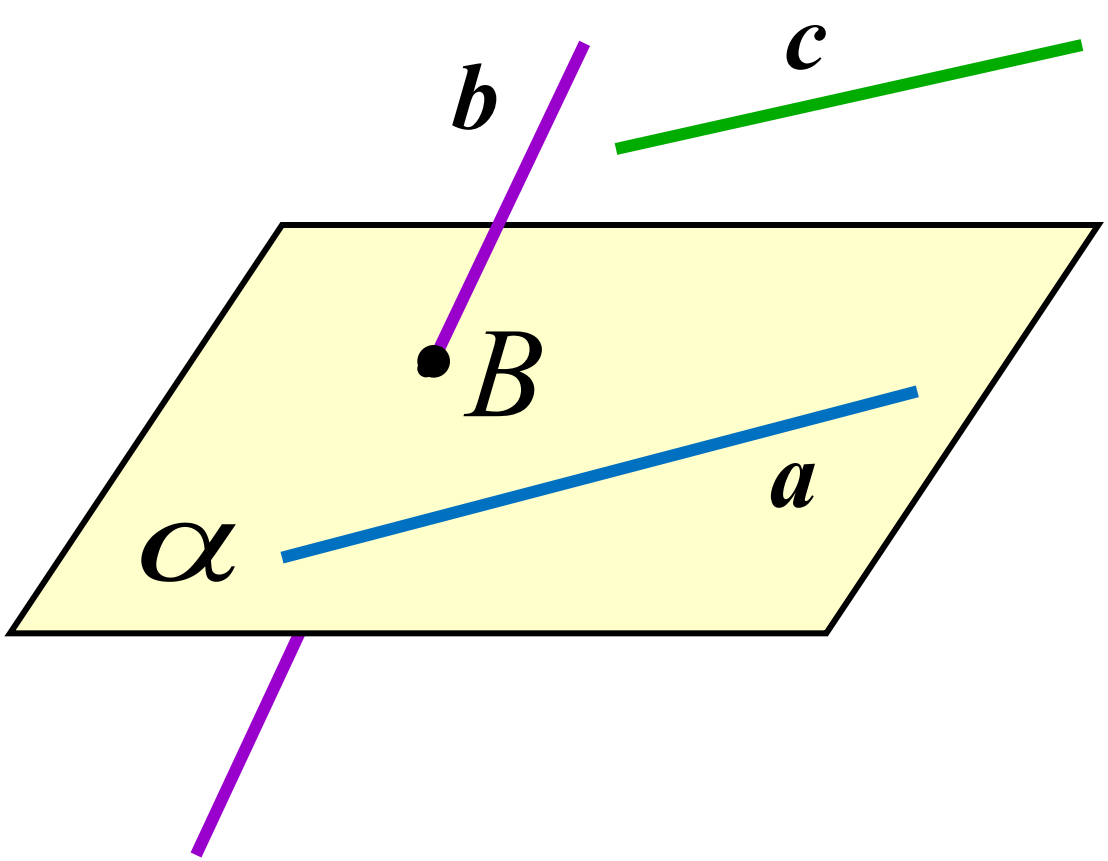

$a \in \alpha$

$b \cap \alpha = B$

$c \notin \alpha$

Прочитайте чертеж

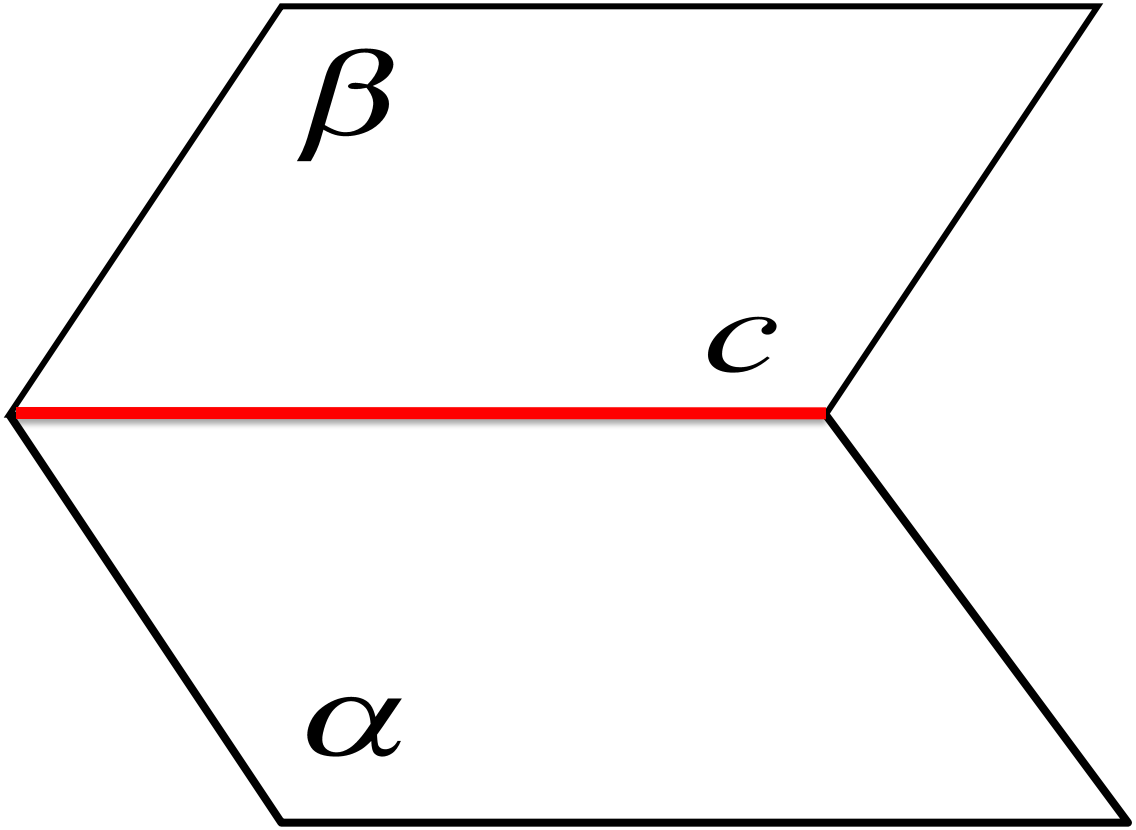

$$\alpha \cap \beta = c$$

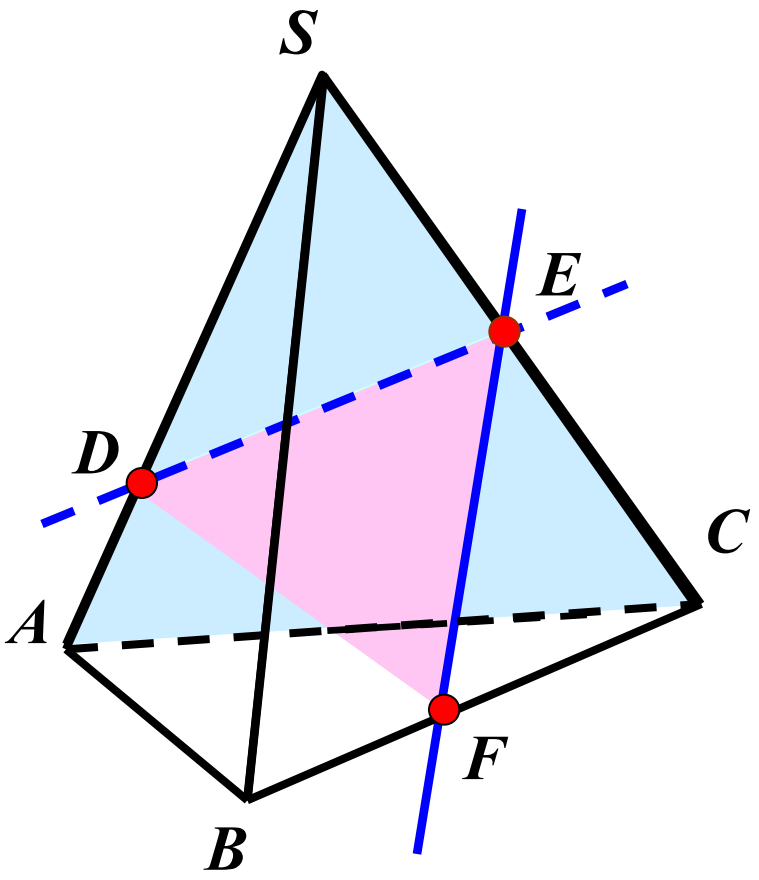

Пользуясь данным рисунком, назовите:

а) две плоскости, содержащие прямую DE, прямую EF;

б) прямую, по которой пересекаются плоскости

DEF и SBC;

плоскости FDE и SAC.

Домашнее задание:

1) Выучить аксиомы

2) Введение, п. 2,3, стр. 4 – 6

3) № 1 (в, г); 2(в, г)