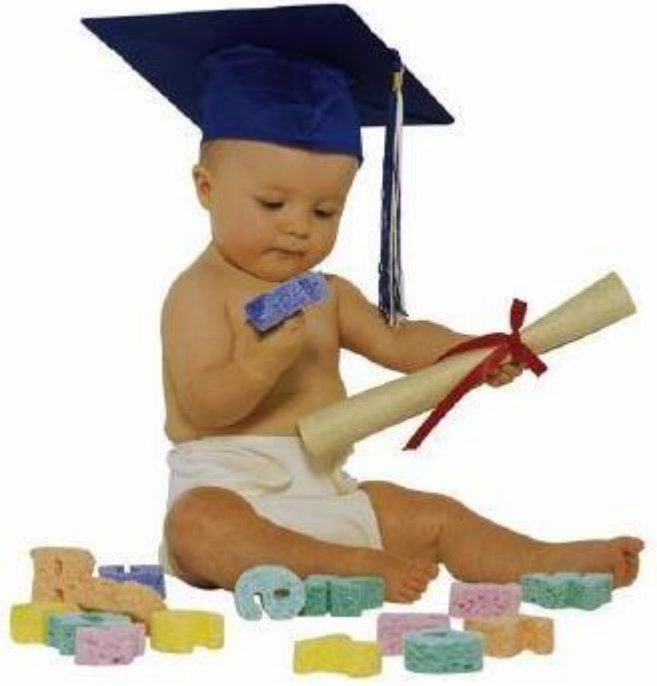

- АВТОР
- УРОК
- сценарий

Наумова Надежда Николаевна,

учитель начальных классов 1 квалификационной категории.

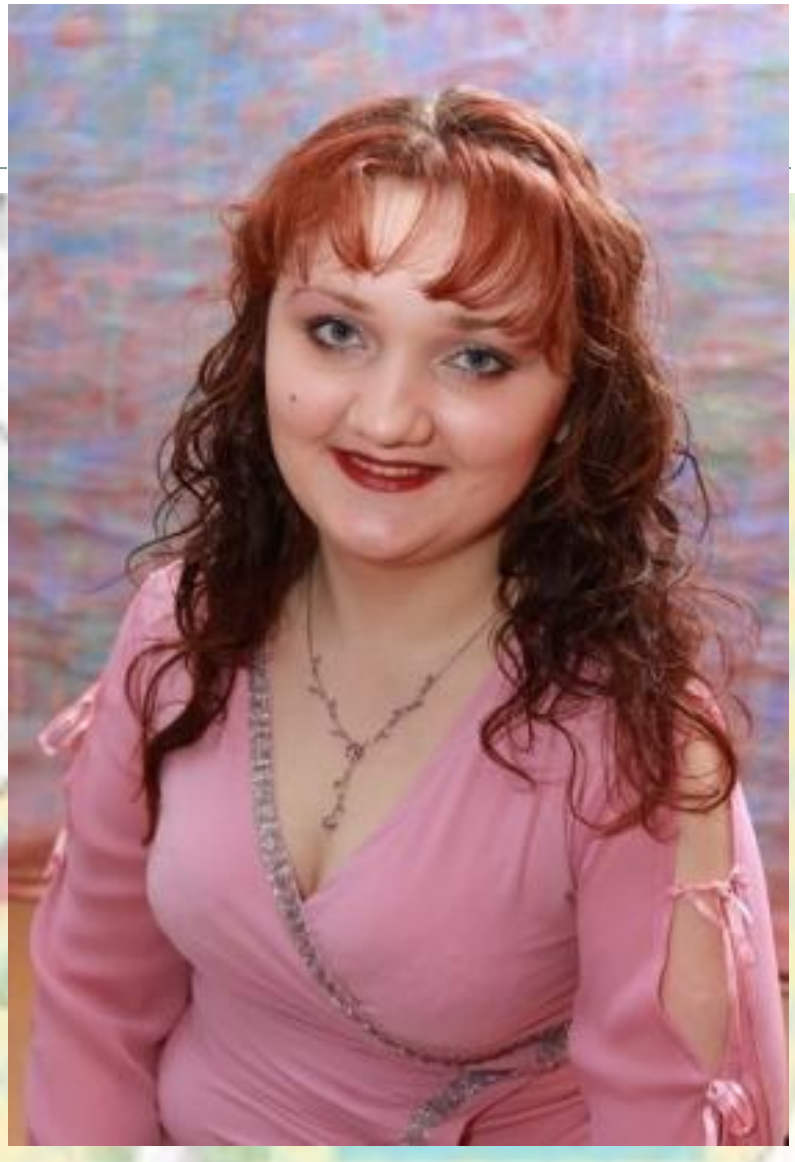

урок

сценарий

Урок 11. Число один. Цифра 1.Один и много

- **Приветствие**
- **Актуализация знаний (устный счет)**
- **Физминутка**
- **Упражнение в умении сравнивать предметы и группы предметов.**
- **Физминутка для рук**
- **Знакомство с цифрой**
- **Физминутка для глаз «Цирк»**
- **Итог урока**

«Моя математика» 1 класс

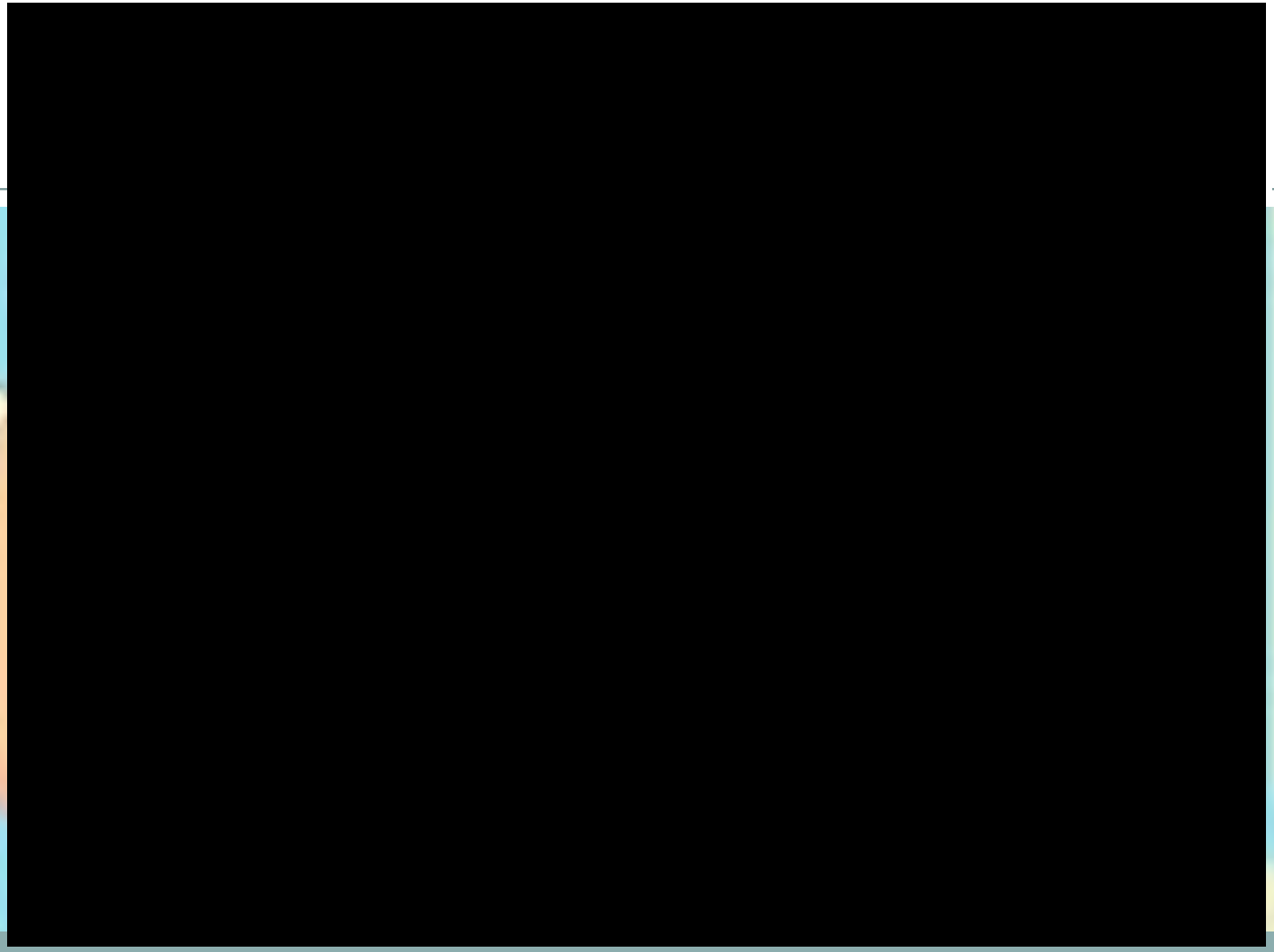

Урок 11

Тема урока: «Число один. Цифра 1.Один и много»

«Моя математика» 1 класс

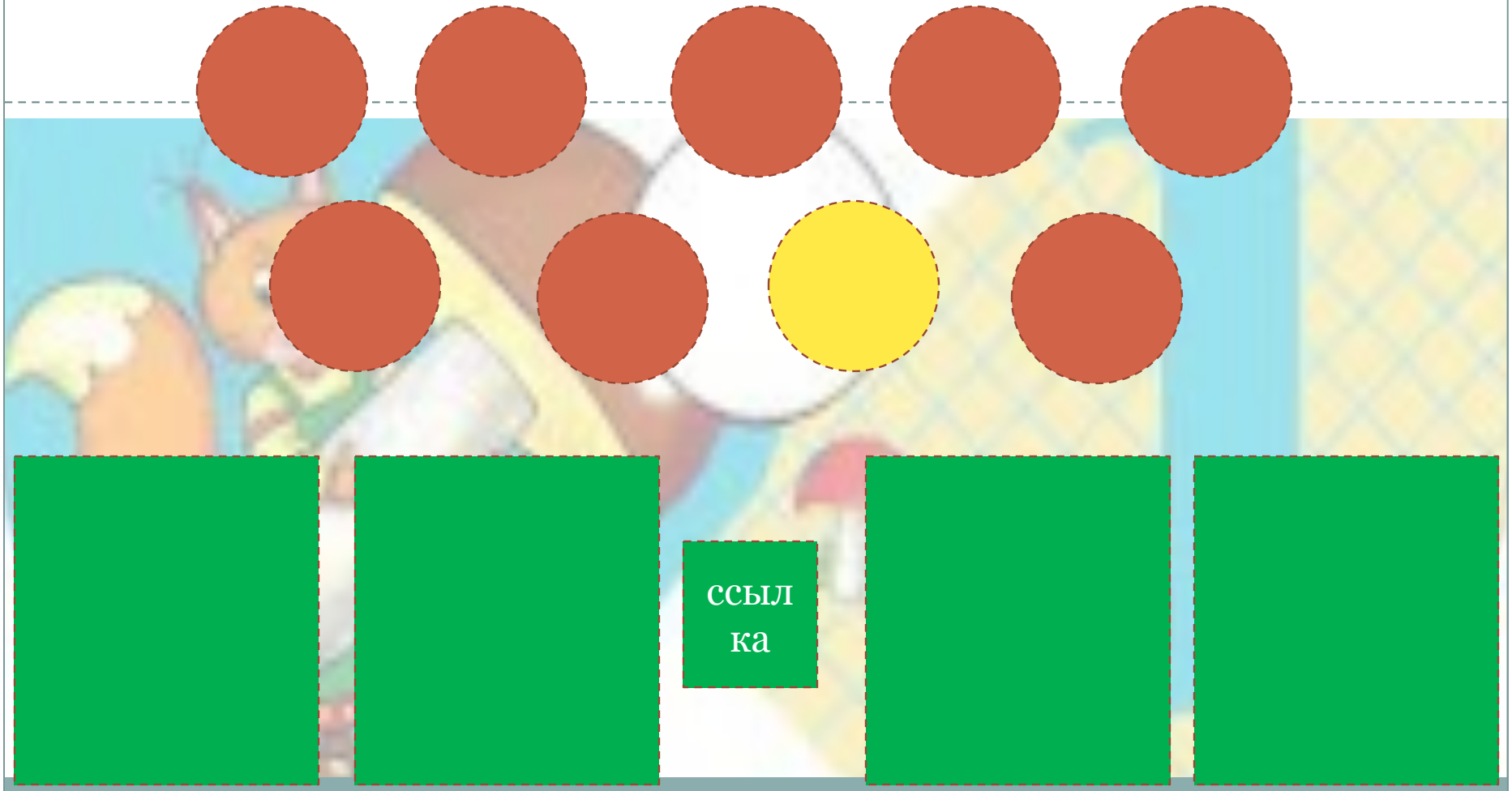

Урок 11

Тема урока: «Число один. Цифра 1.Один и много»

«Моя математика» 1 класс

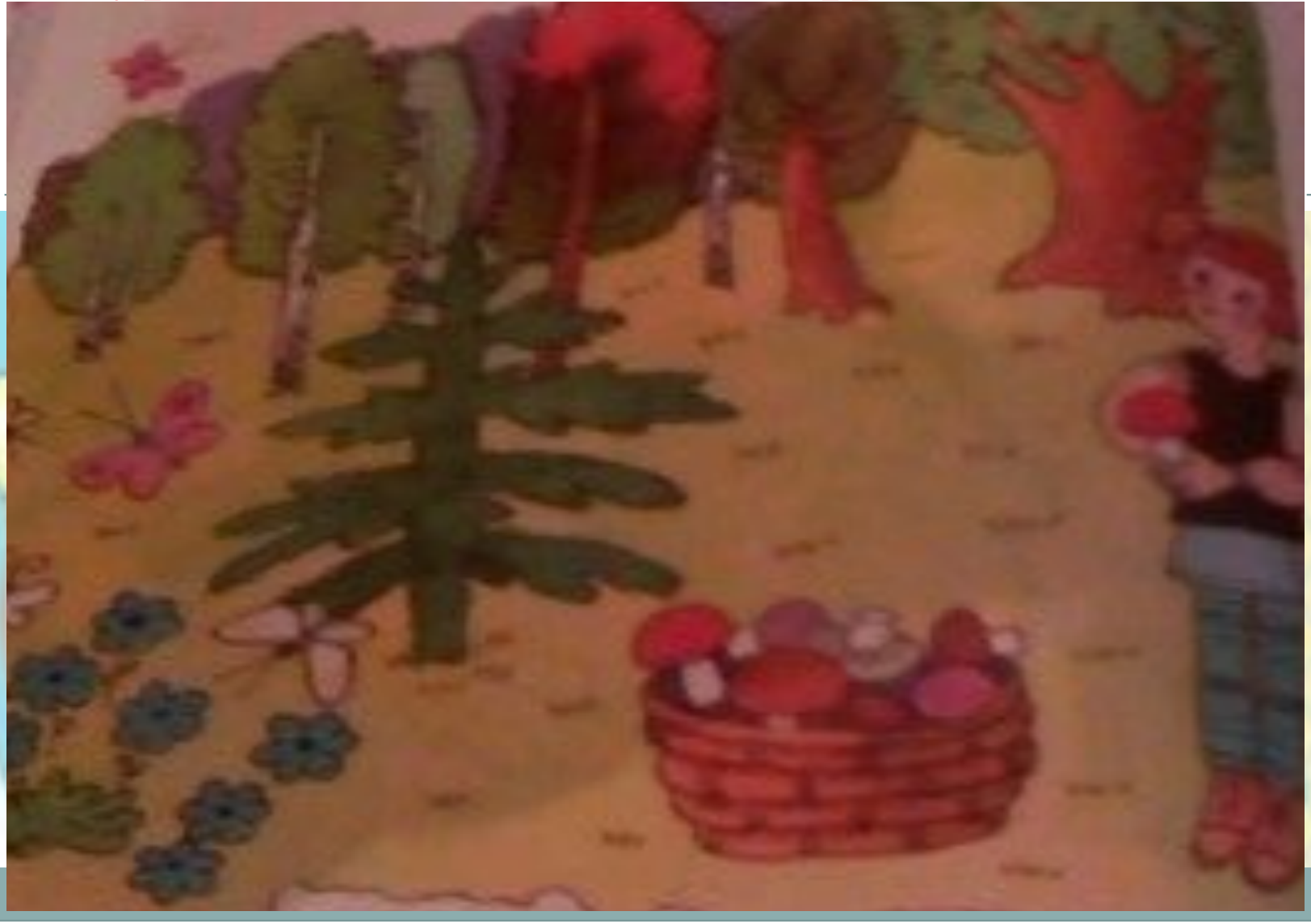

Урок 11

Тема урока: «Число один. Цифра 1.Один и много»

«Моя математика» 1 класс

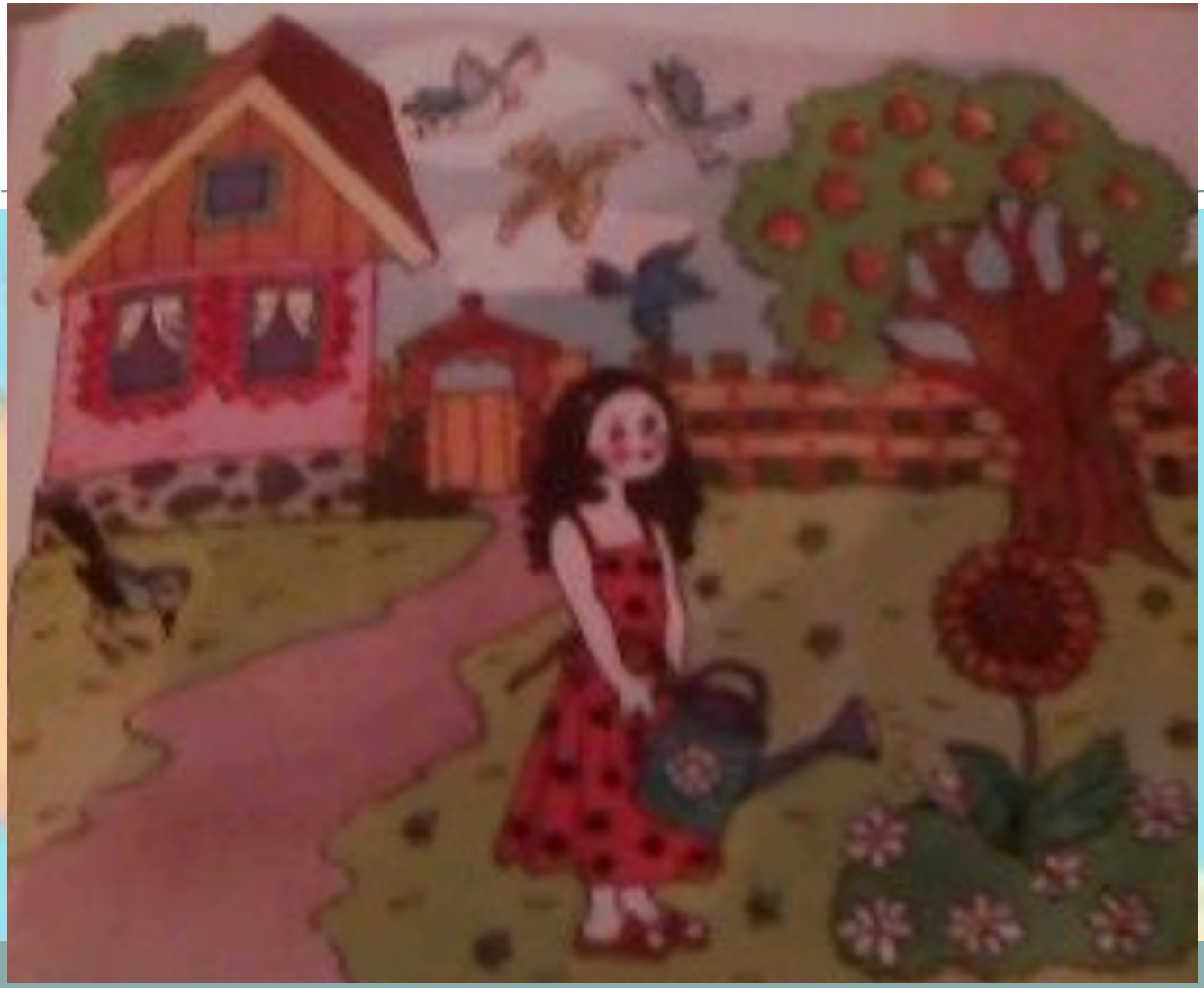

Урок 11

Тема урока: «Число один. Цифра 1.Один и много»

«Моя математика» 1 класс

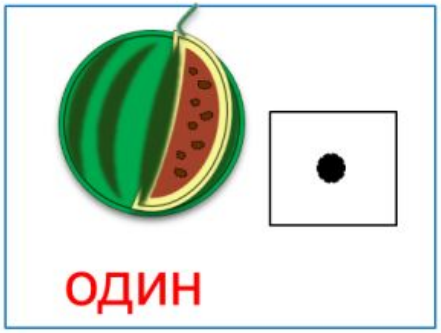

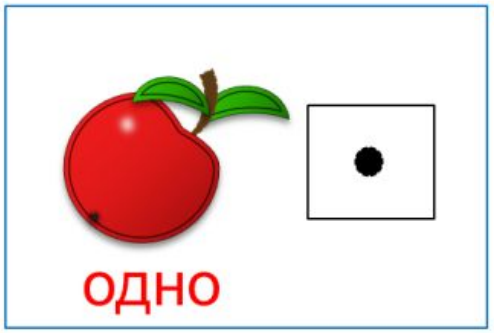

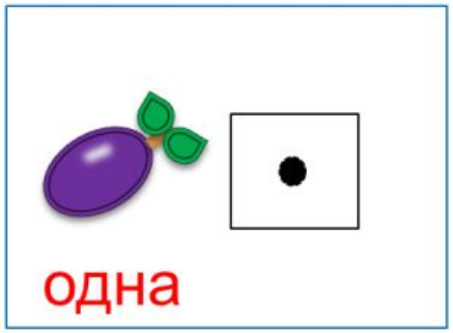

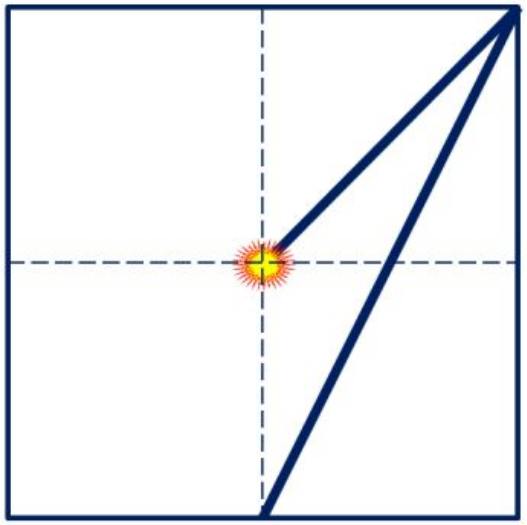

Урок 11

Тема урока: «Число один. Цифра 1.Один и много»

Урок 11. Число один. Цифра 1. Один и много

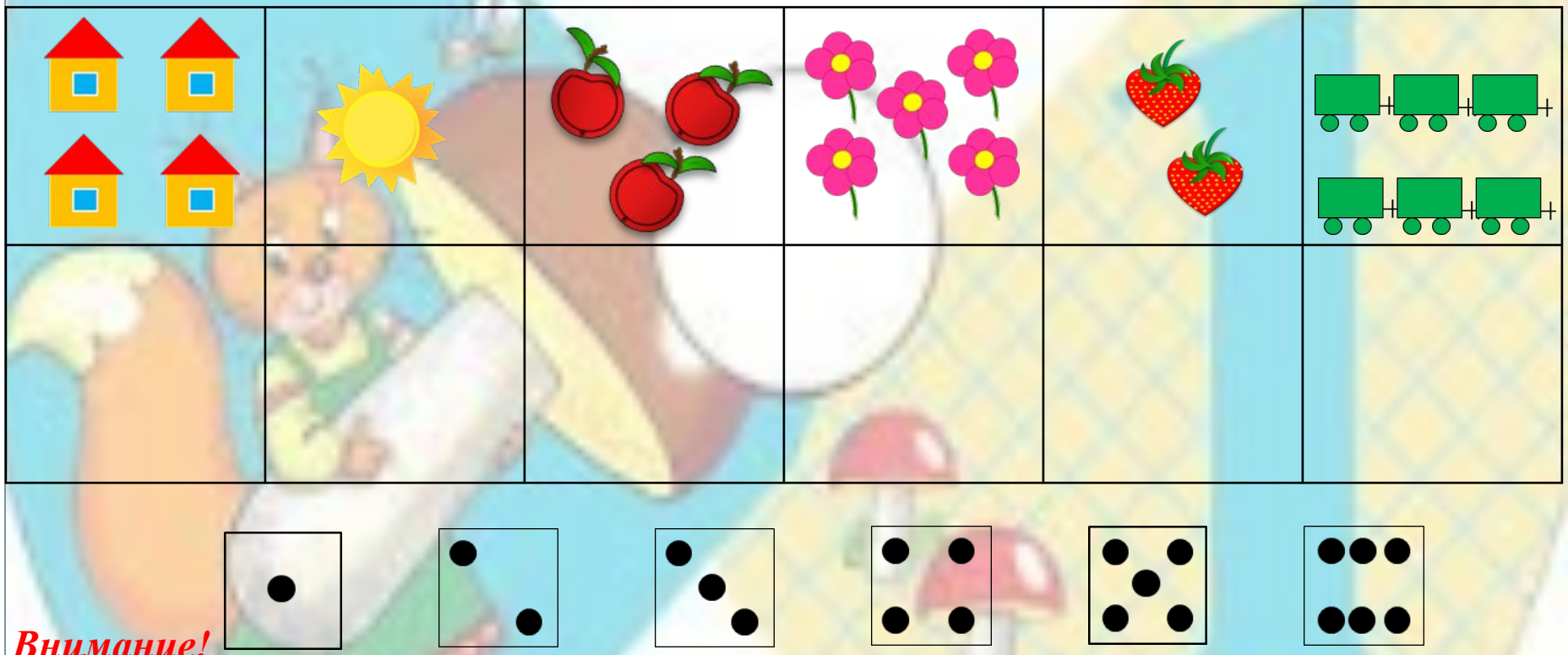

Повторение. Поставить числовые карточки под рисунками так, чтобы число на карточке рассказывало, сколько предметов на рисунке.

Внимание!

Данное задание можно выполнять интерактивно. Для этого презентацию надо перевести в режим редактирования.

Урок 11. Число один. Цифра 1. Один и много

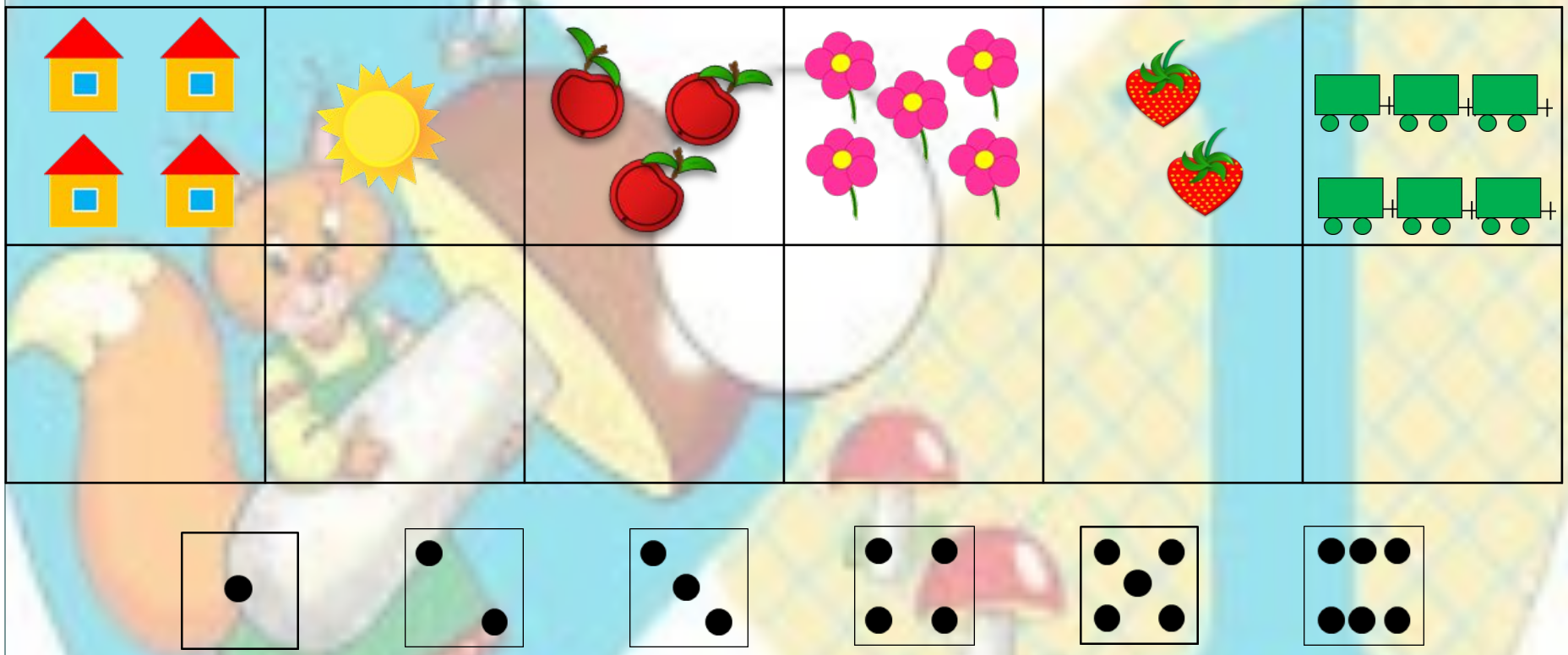

Повторение. Поставить числовые карточки под рисунками так, чтобы число на карточке рассказывало, сколько предметов на рисунке.

Проверь!

Урок 11. Число один. Цифра 1.Один и много

1.

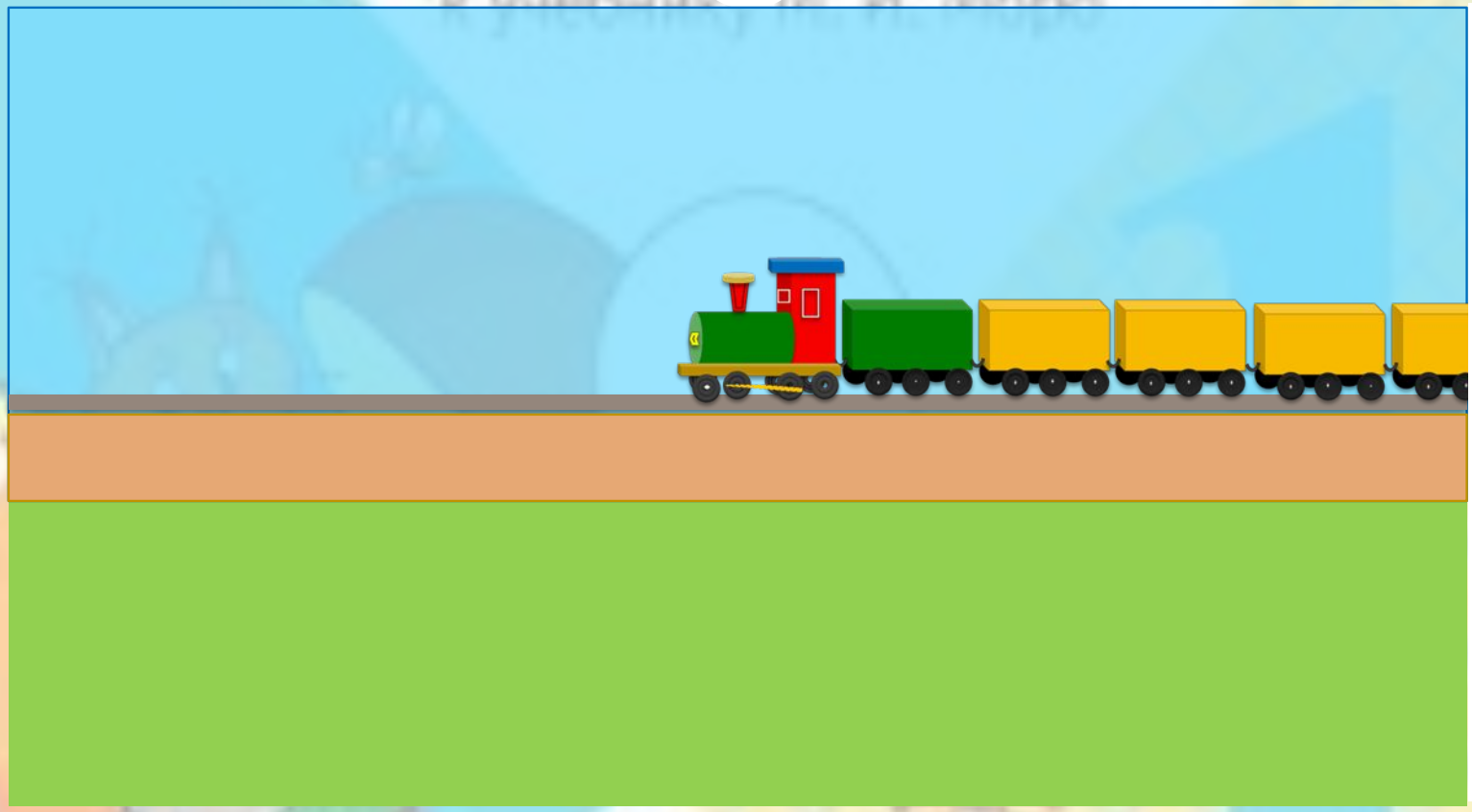

Помоги Пете сосчитать вагоны на рисунке. Сколько зелёных вагонов? Сколько жёлтых?

ОДИН

МНОГО

Урок 11. Число один. Цифра 1.Один и много

2.

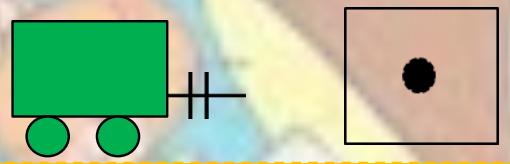

Положи на стол столько же кругов, сколько вагонов на рисунке Пети.

Урок 11. Число один. Цифра 1.Один и много

3. Назови число предметов на каждом рисунке.

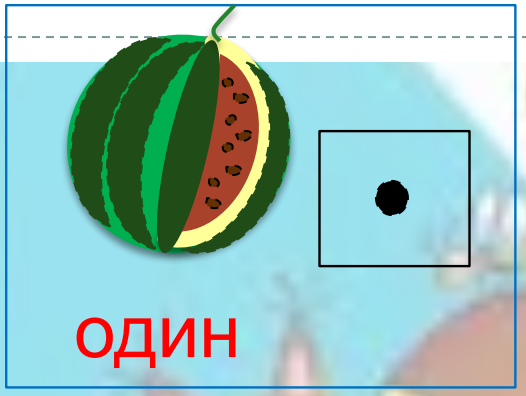
один

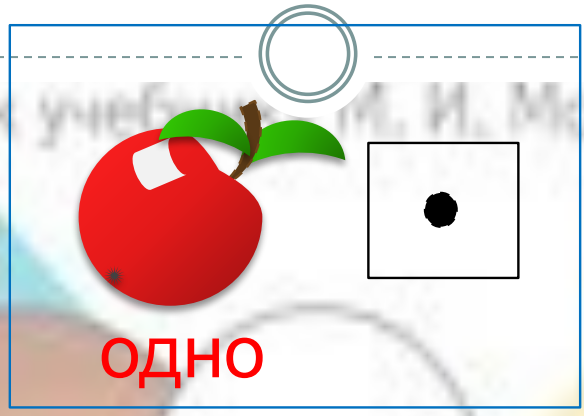
одно

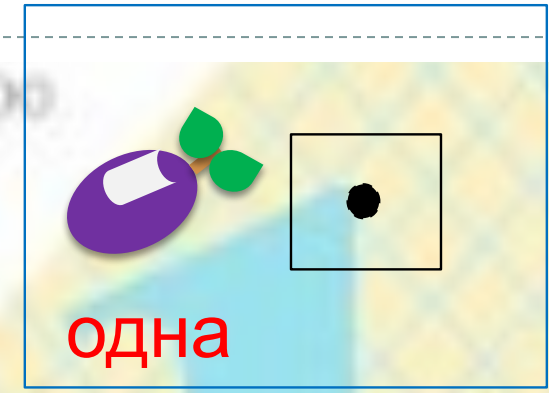
одна

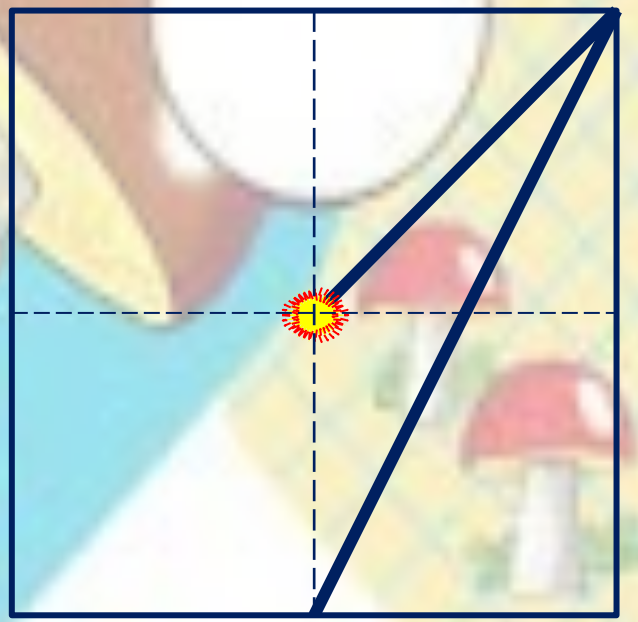

Число один записывают знаком – цифрой 1.

Урок 11. Число один. Цифра 1.Один и много

4.

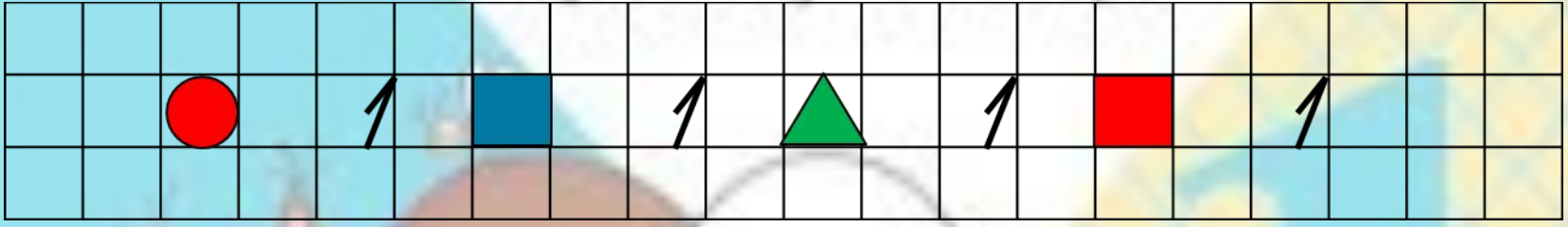

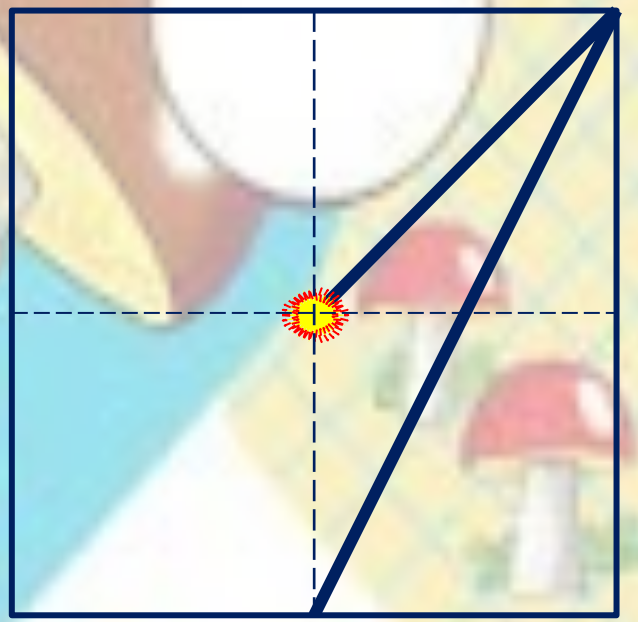

Спиши. Продолжи ряды.

Урок 11. Число один. Цифра 1.Один и много

7.

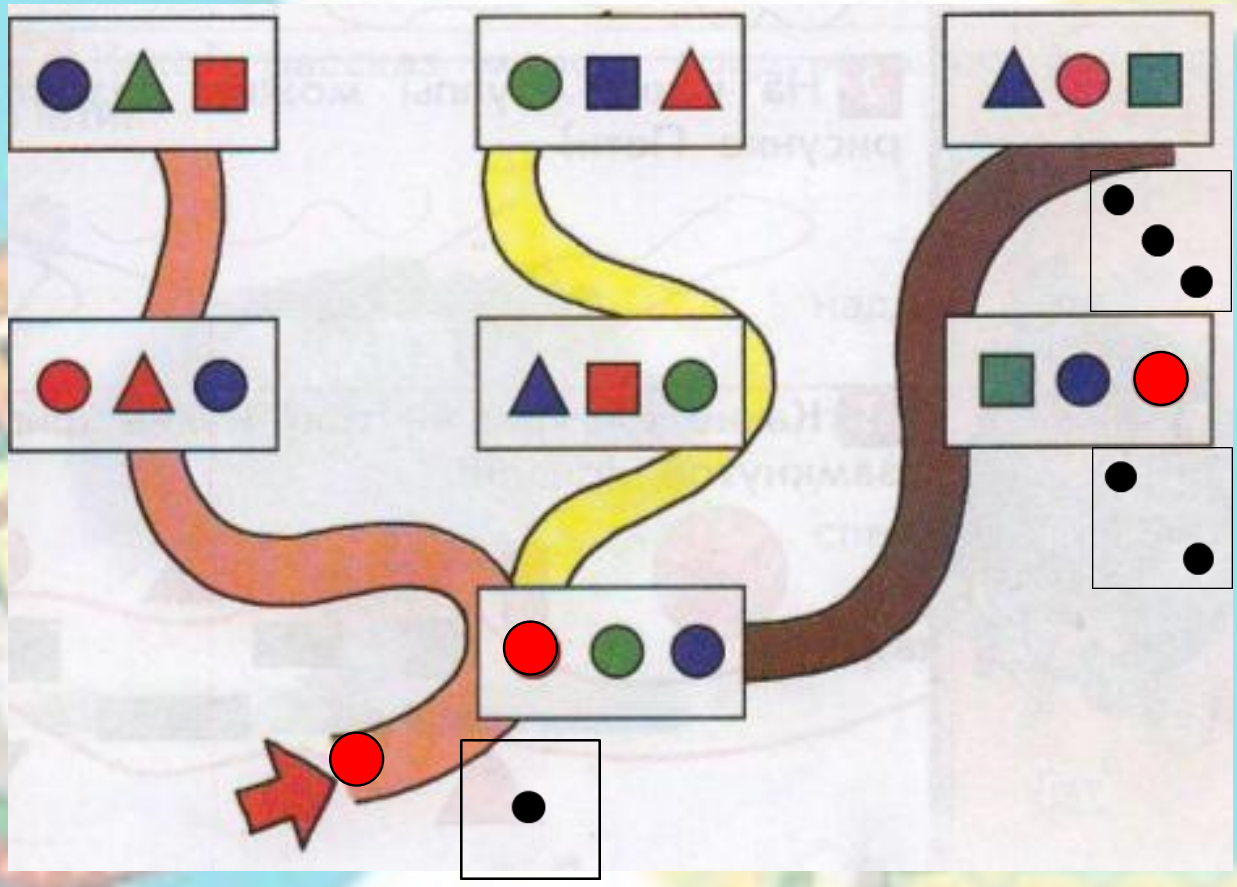

Помоги Кате найти тропинку по которой надо пройти, чтобы набрать наибольшее число красных кругов

Урок 11. Число один. Цифра 1.Один и много

7.

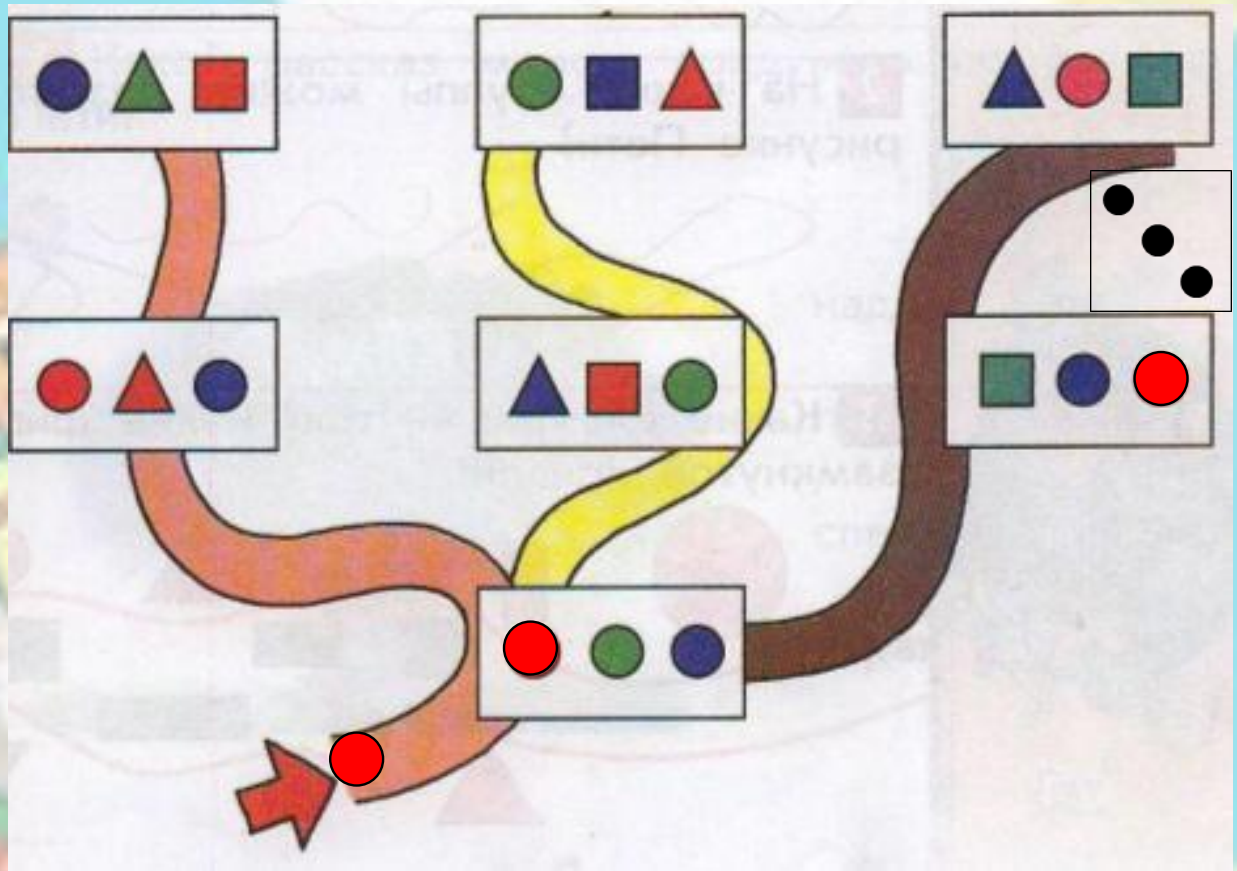

Помоги Кате найти тропинку по которой надо пройти, чтобы набрать наибольшее число красных кругов

Урок 11. Число один. Цифра 1.Один и много

7.

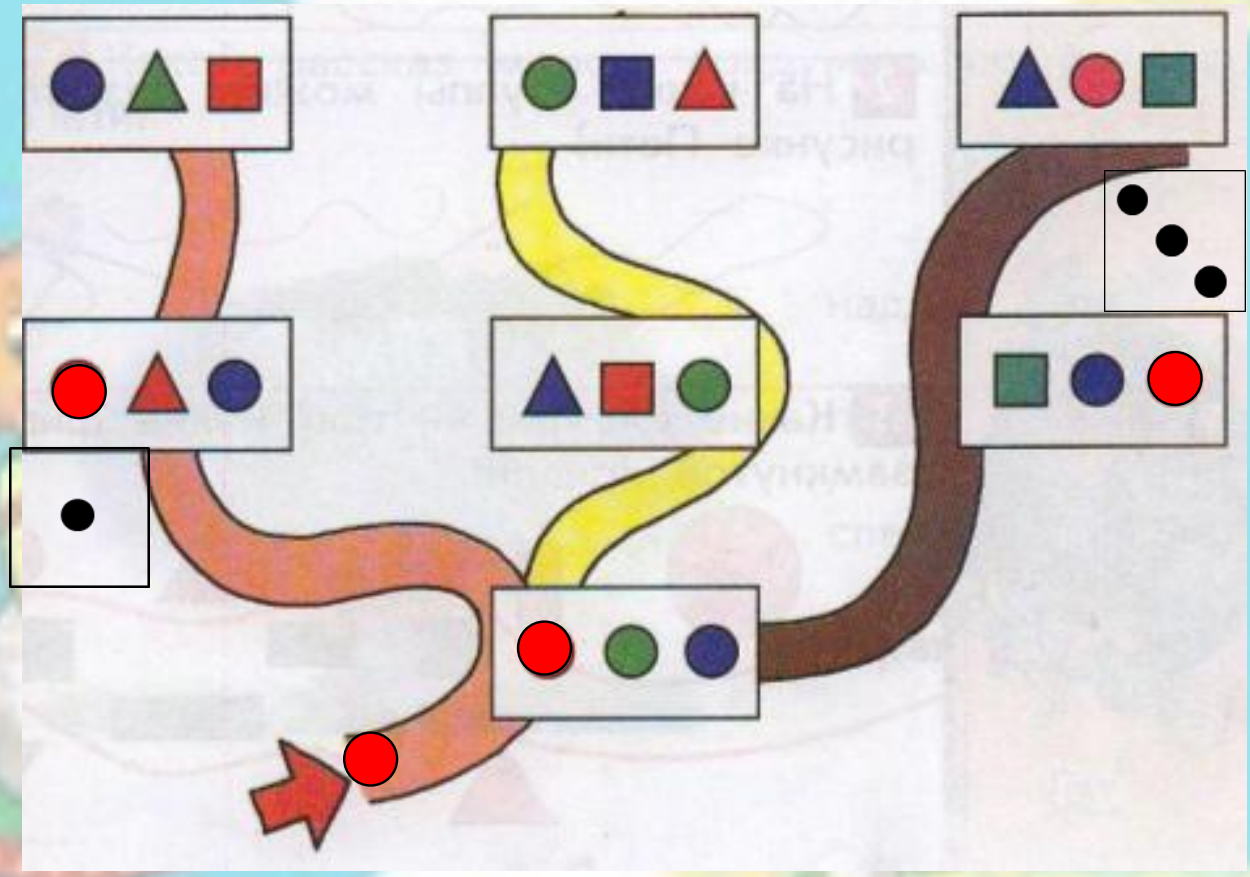

Помоги Кате найти тропинку по которой надо пройти, чтобы набрать наибольшее число красных кругов

Спасибо, за урок!

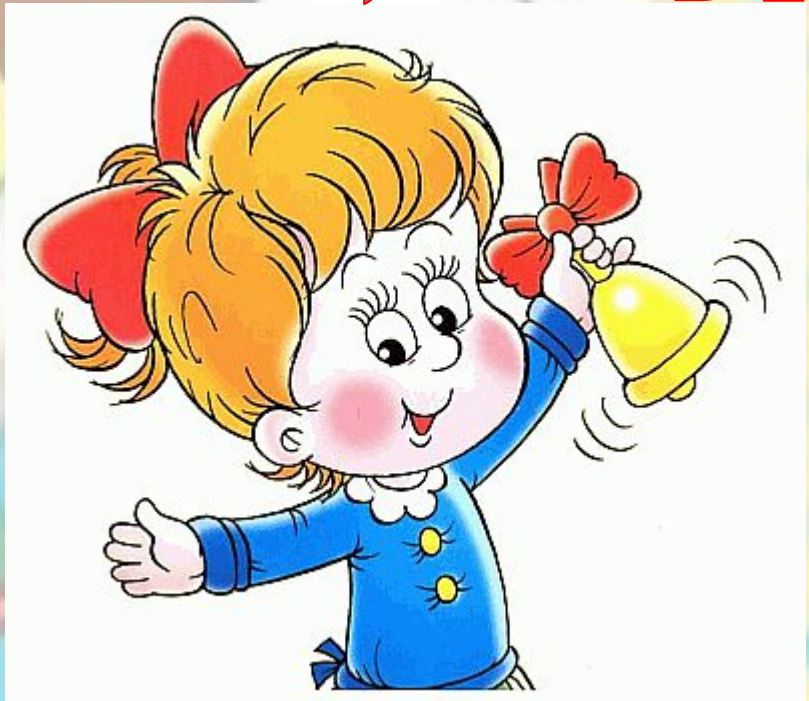