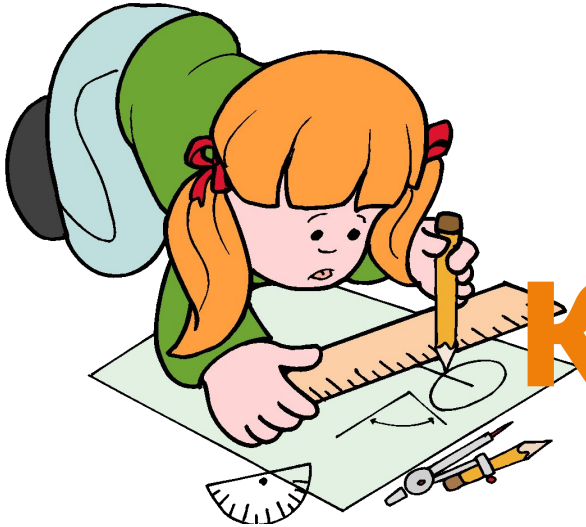

КОЛО І КРУГ

РОЗВ’ЯЗУВАННЯ ВПРАВ І ЗАДАЧ

6 клас

Вчитель – Косюга Л.І.

Знайдіть основні елементи кола

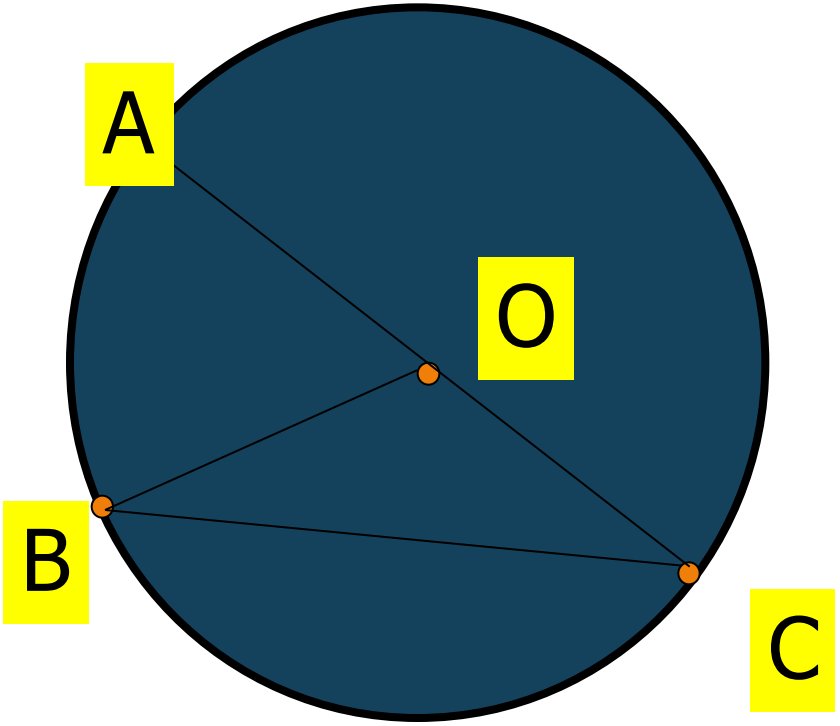

- ЦЕНТР
- РАДІУС
- ДІАМЕТР
- ХОРДА

Словниковий диктант

1.) КОЛО - геометрична фігура, яка складається з усіх точок, рівновіддалених від центра

2.) Відстань від центра кола до довільної точки кола наз радіусом.

3.) діаметр - відрізок, що з'єднує дві точки кола і проходить через центр

4.) Якщо радіус дорівнює 5 см, то діаметр дорівнює 10 см.

5.) Відношення довжини кола до його діаметра дорівнює 3,14

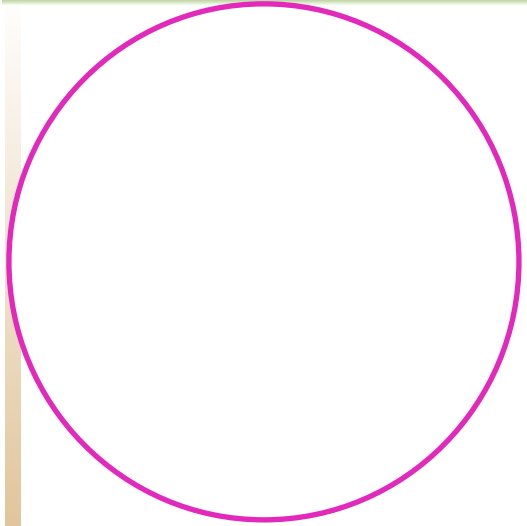

Довжина кола

$$\mathcal{L}=2\pi\mathcal{R}=\pi\mathcal{D}$$

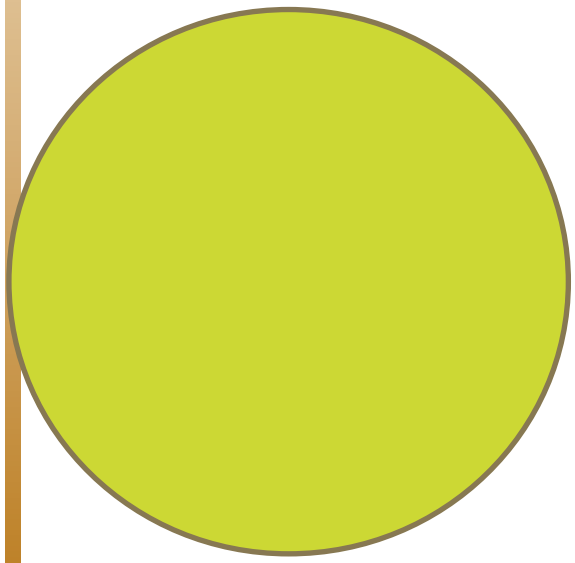

Площа круга

$$\mathcal{S}=\pi\mathcal{R}^2$$

Порівняйте площі фігур:

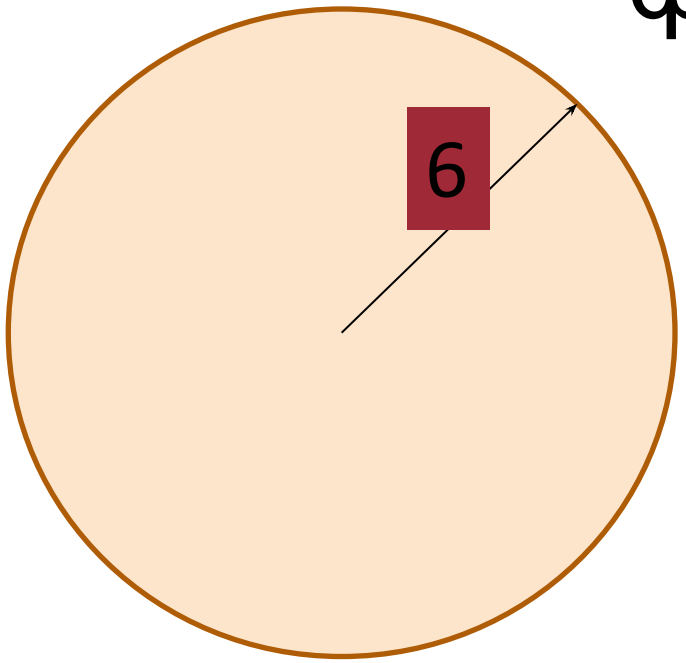

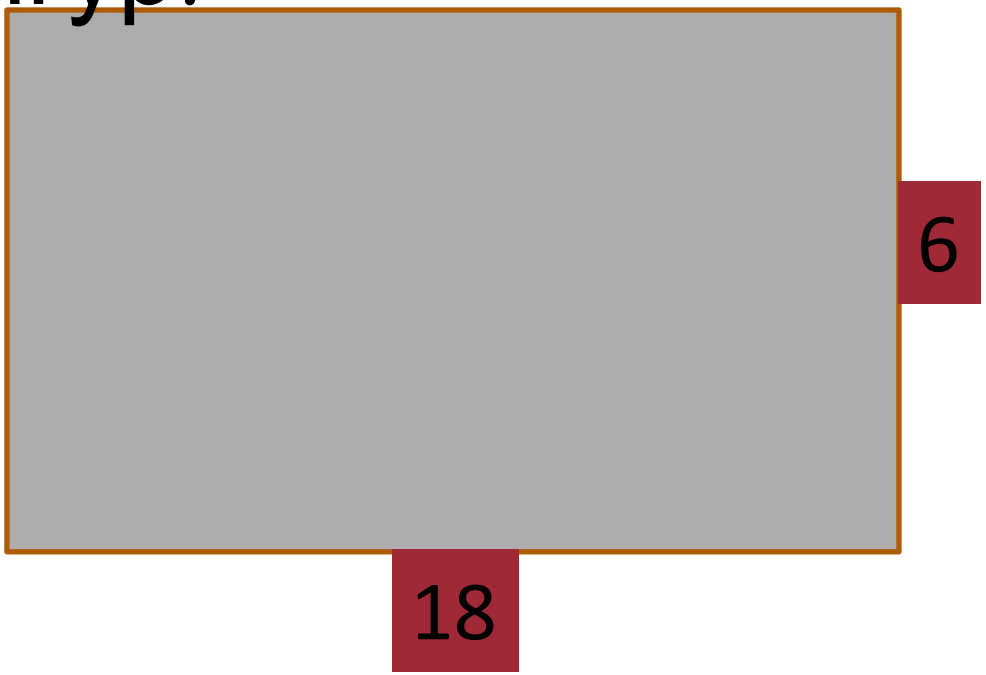

Порівняйте площі фігур:

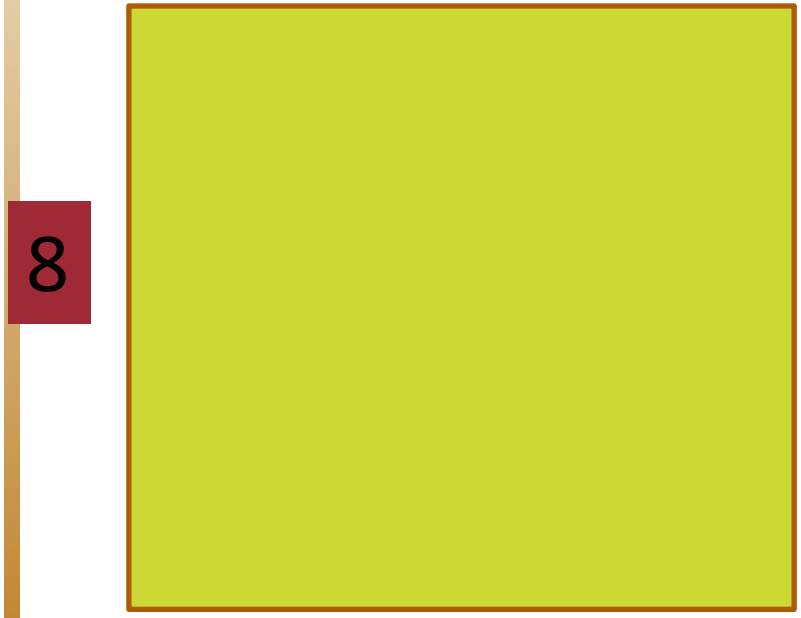

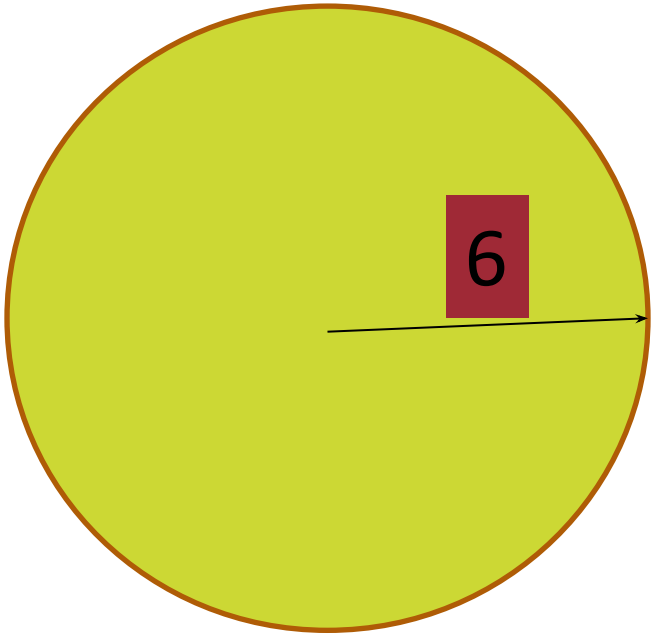

4 рази!

R=20 см

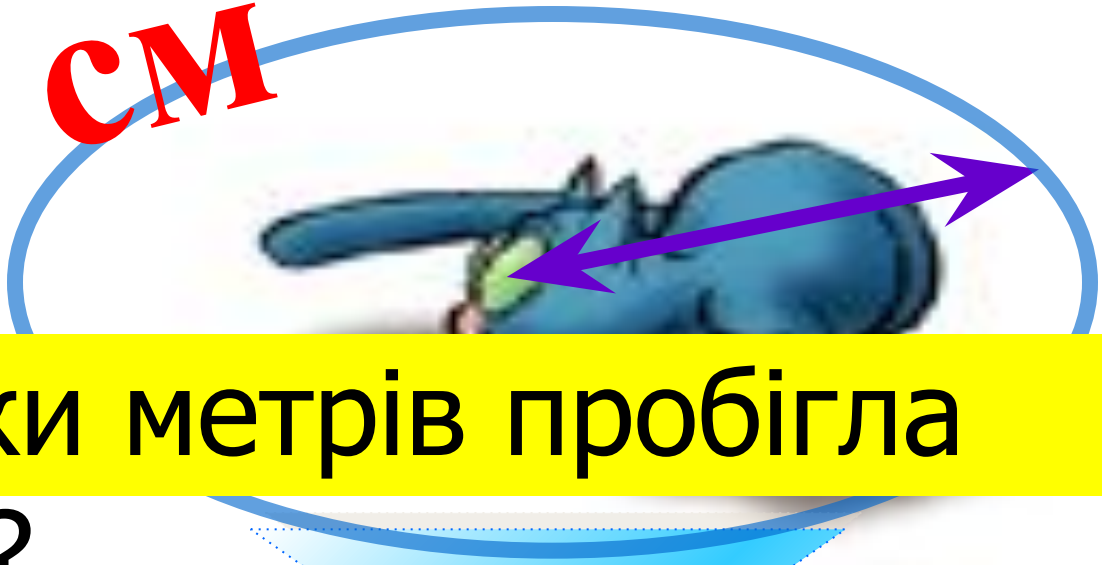

Скільки метрів пробігла кішка?

$\pi \approx 3{,}14$

Знайдіть площу зафарбованої фігури

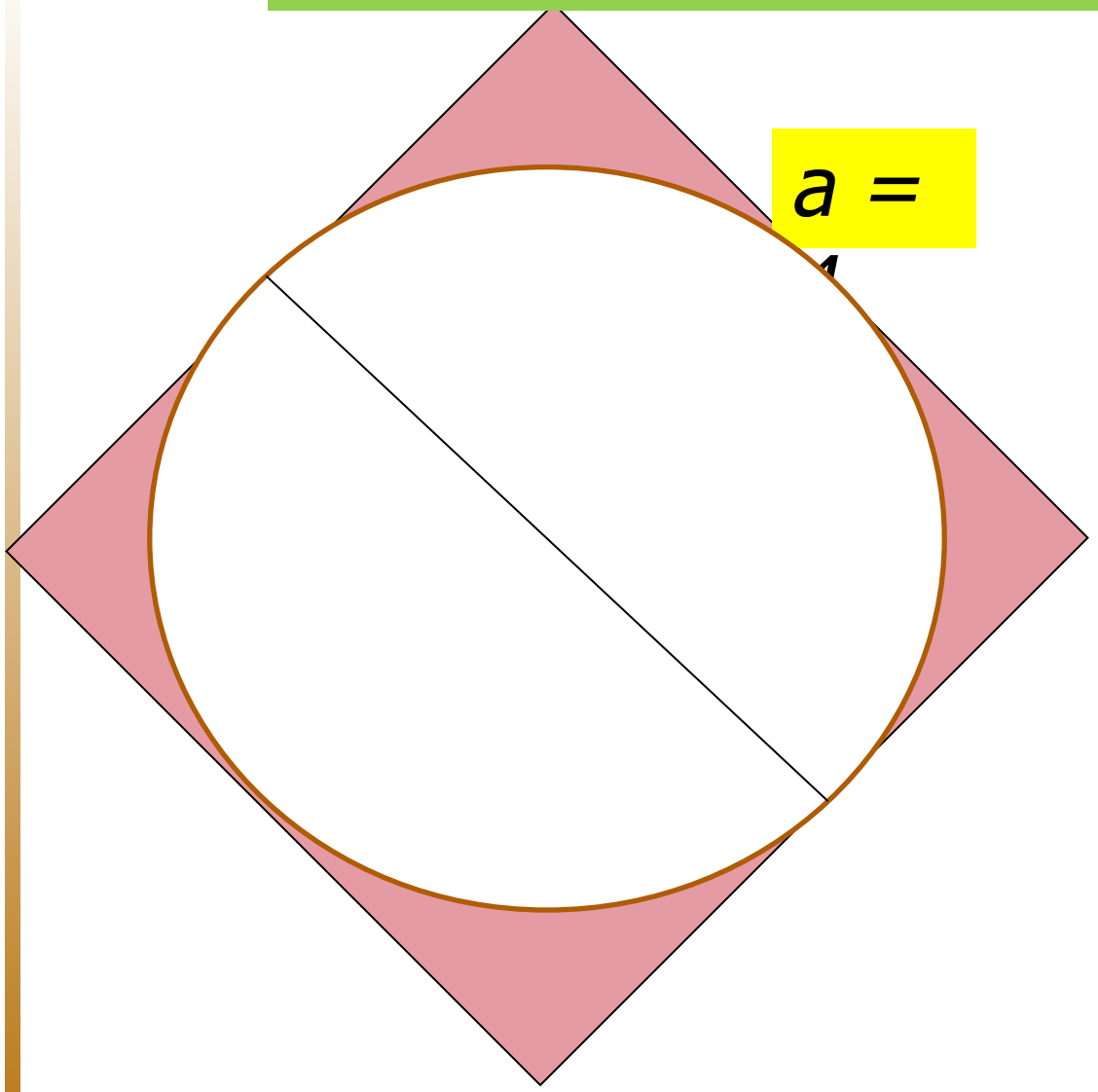

$a =$