Центральная и осевая симметрия

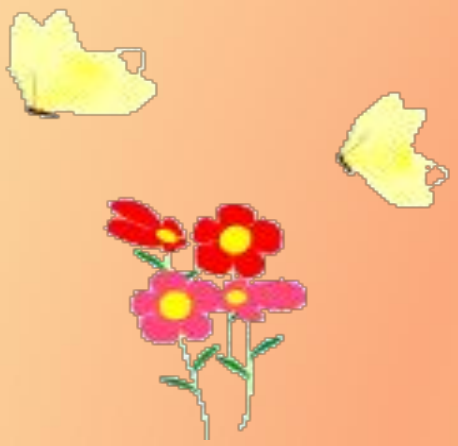

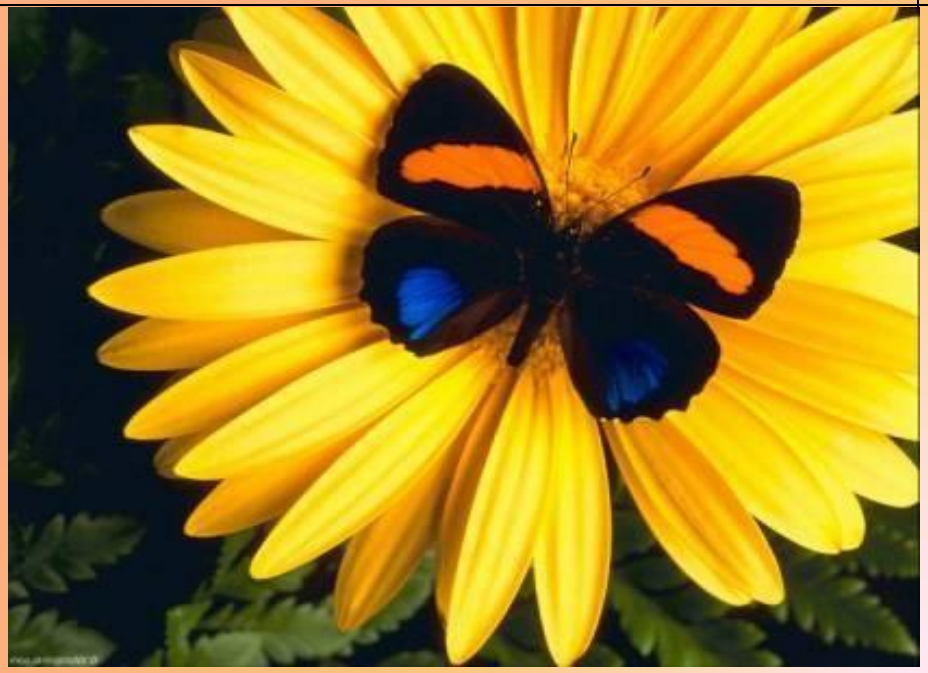

Симметричность точек относительно прямой

Определение

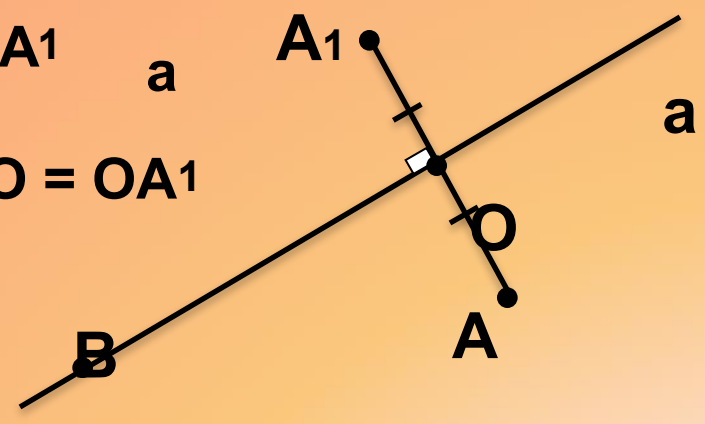

Две точки А и A_1 называются ***симметричными относительно прямой а***, если эта прямая проходит через середину отрезка AA_1 и перпендикулярна к нему

$A A^1 \perp a$

$AO = OA^1$

Задание

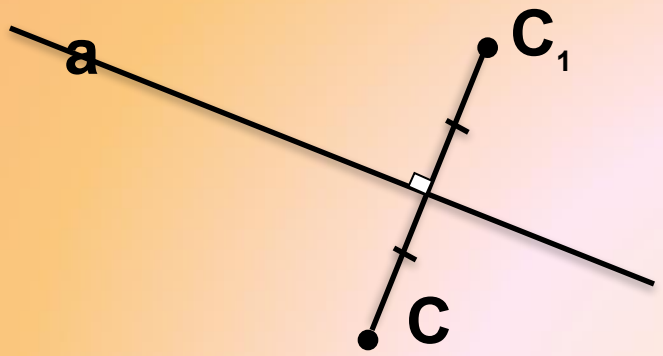

Постройте точку C_1, симметричную точке С ***относительно прямой а***

Симметричность фигуры относительно прямой

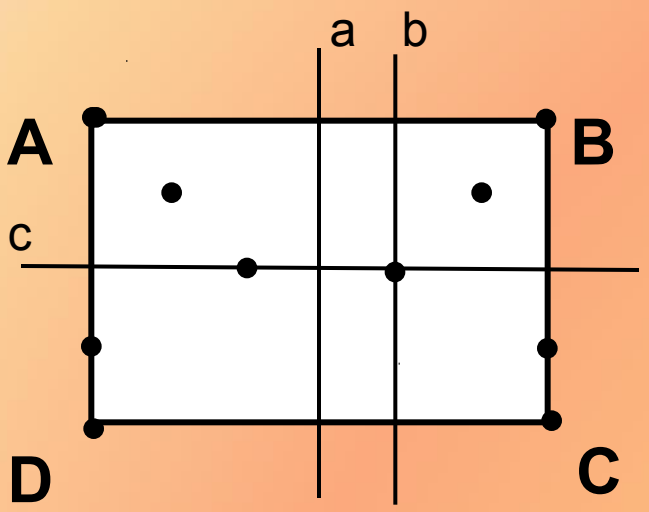

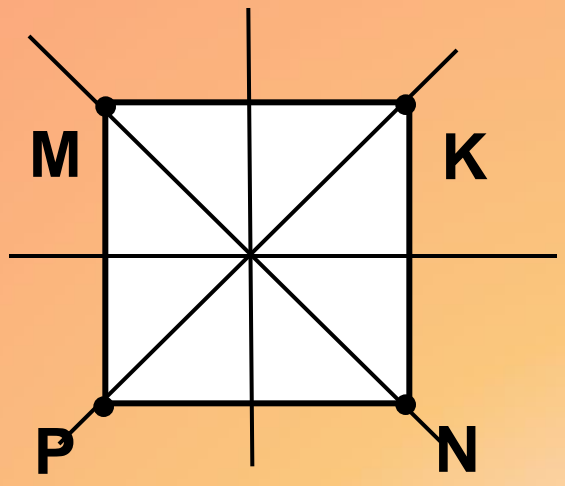

Определение

Фигура называется ***симметричной относительно прямой***, если для каждой точки фигуры симметричная ей точка также принадлежит этой фигуре

Подумай!

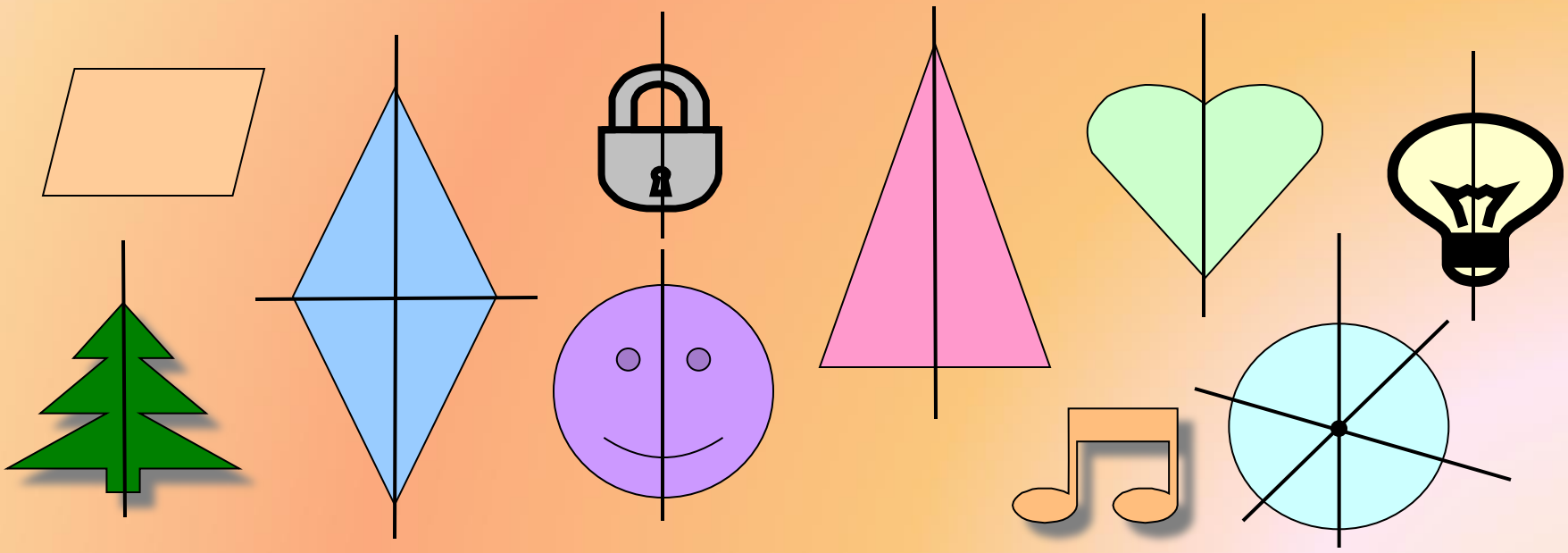

Какие из данных фигур имеют ось симметрии? Сколько?

Симметричность точек относительно точки

Определение

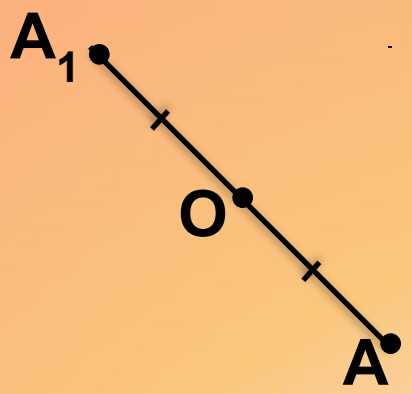

Точки A и A_1 называются *симметричными относительно точки O*, если O – середина отрезка AA_1

Задание

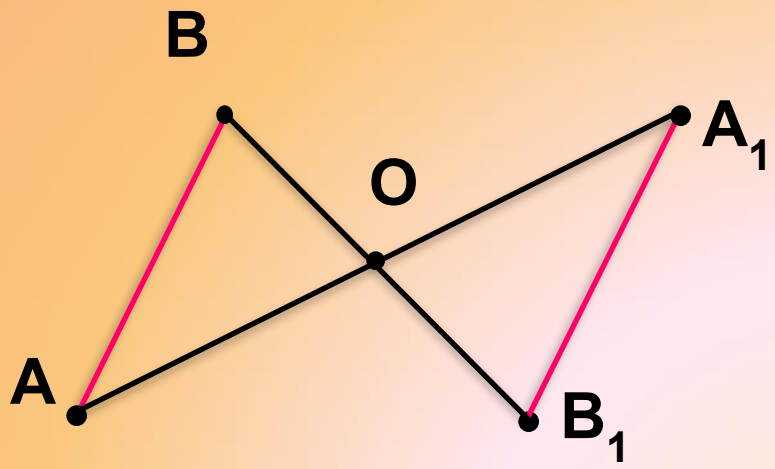

Постройте отрезок A_1B_1, симметричный отрезку AB относительно точки O

Симметричность фигуры относительно точки

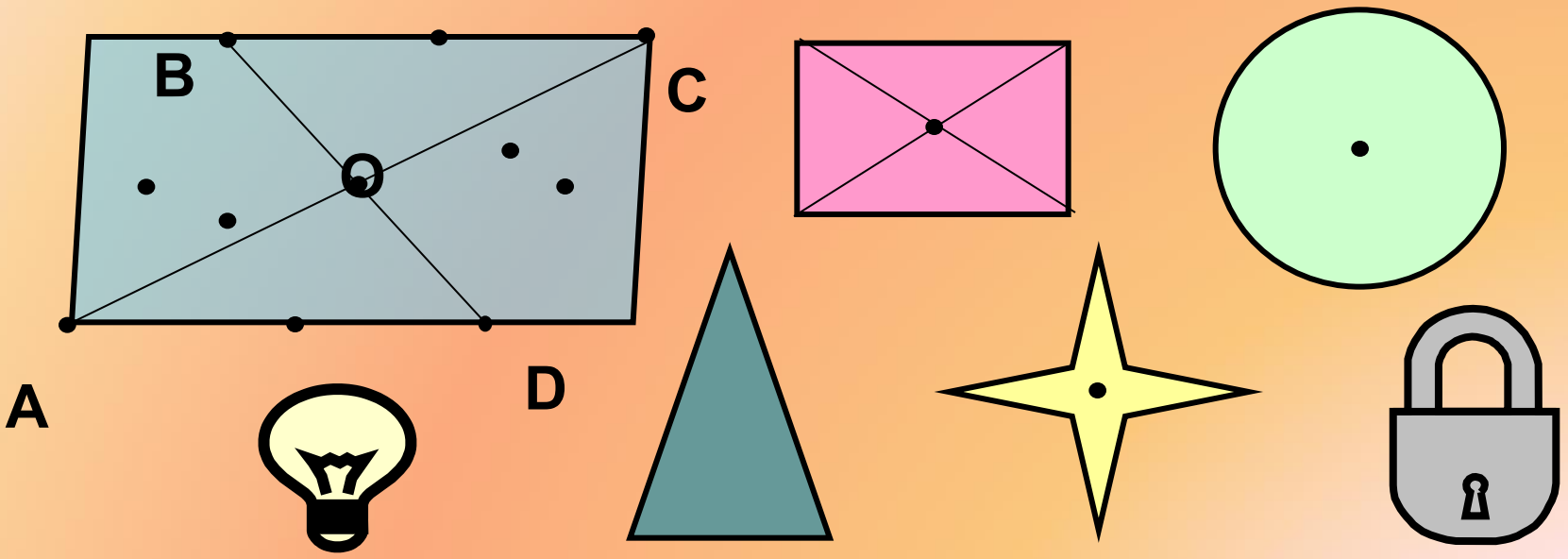

Определение

Фигура называется *симметричной относительно точки*, если для каждой точки фигуры симметричная ей точка также принадлежит этой фигуре.

Какие из данных фигур имеют центр симметрии?

Симметрия в природе

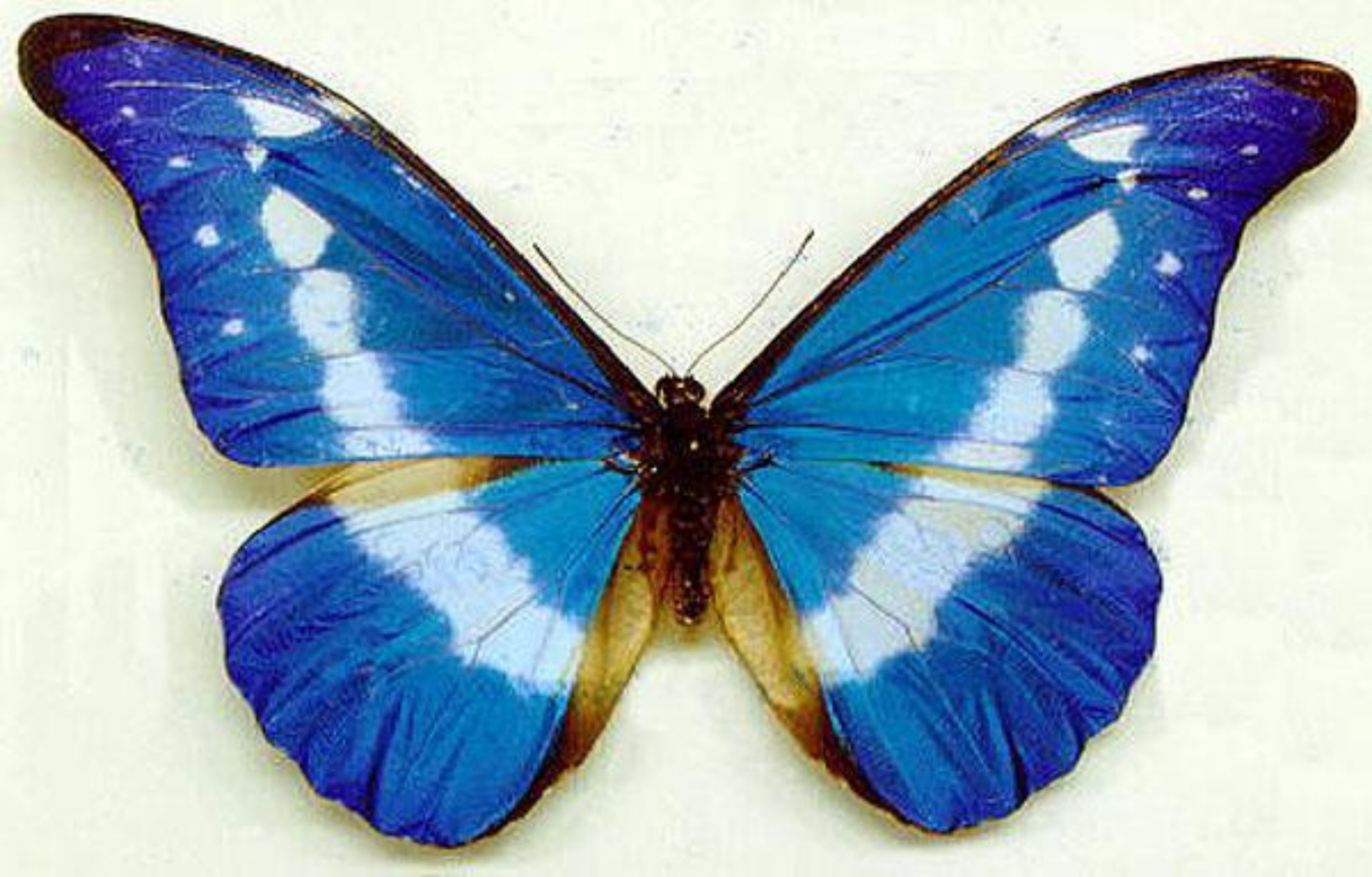

Задания

- Сколько осей симметрии имеет отрезок, прямая, луч?

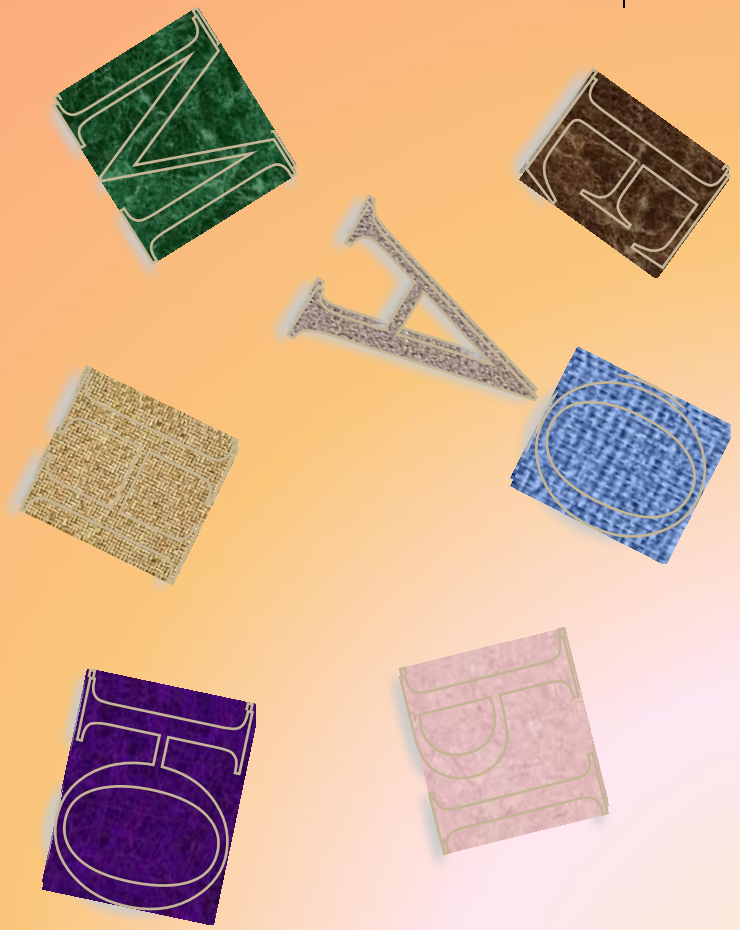

- Какие из данных букв имеют ось симметрии?
- Имеют ли центр симметрии отрезок, прямая, квадрат?
- Какие из данных букв имеют центр симметрии?