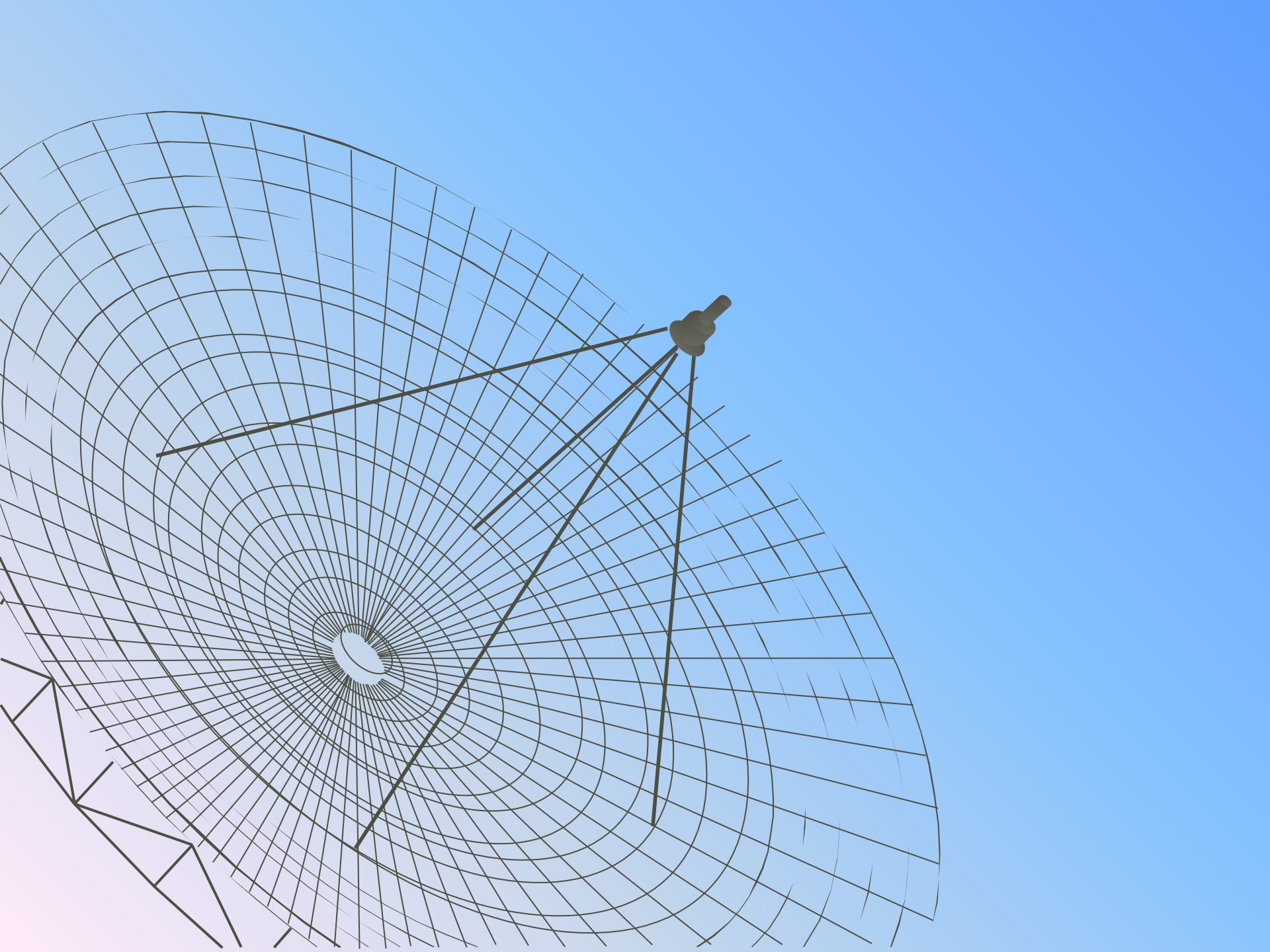

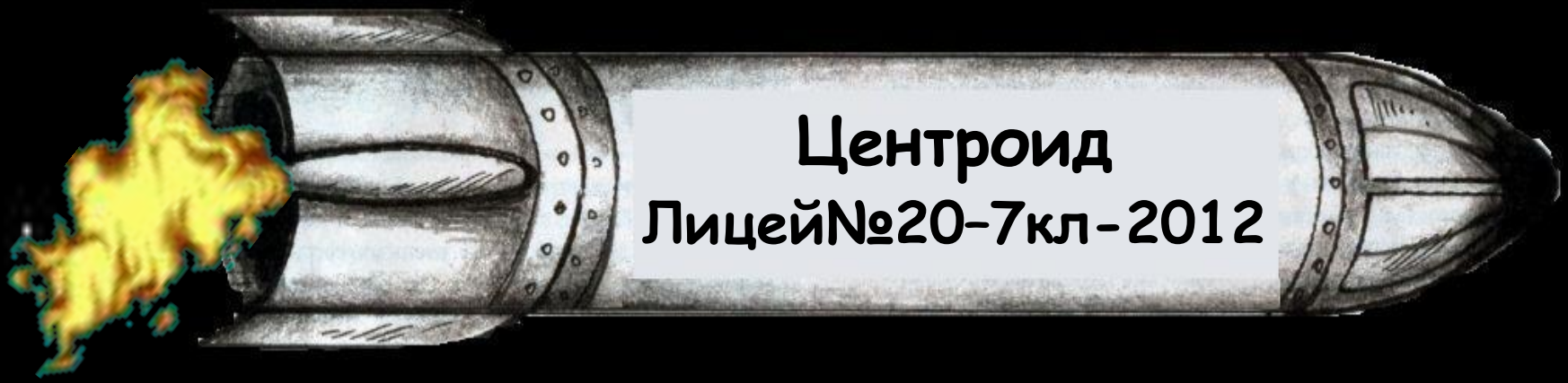

Центроид

Лицей№20–7кл-2012

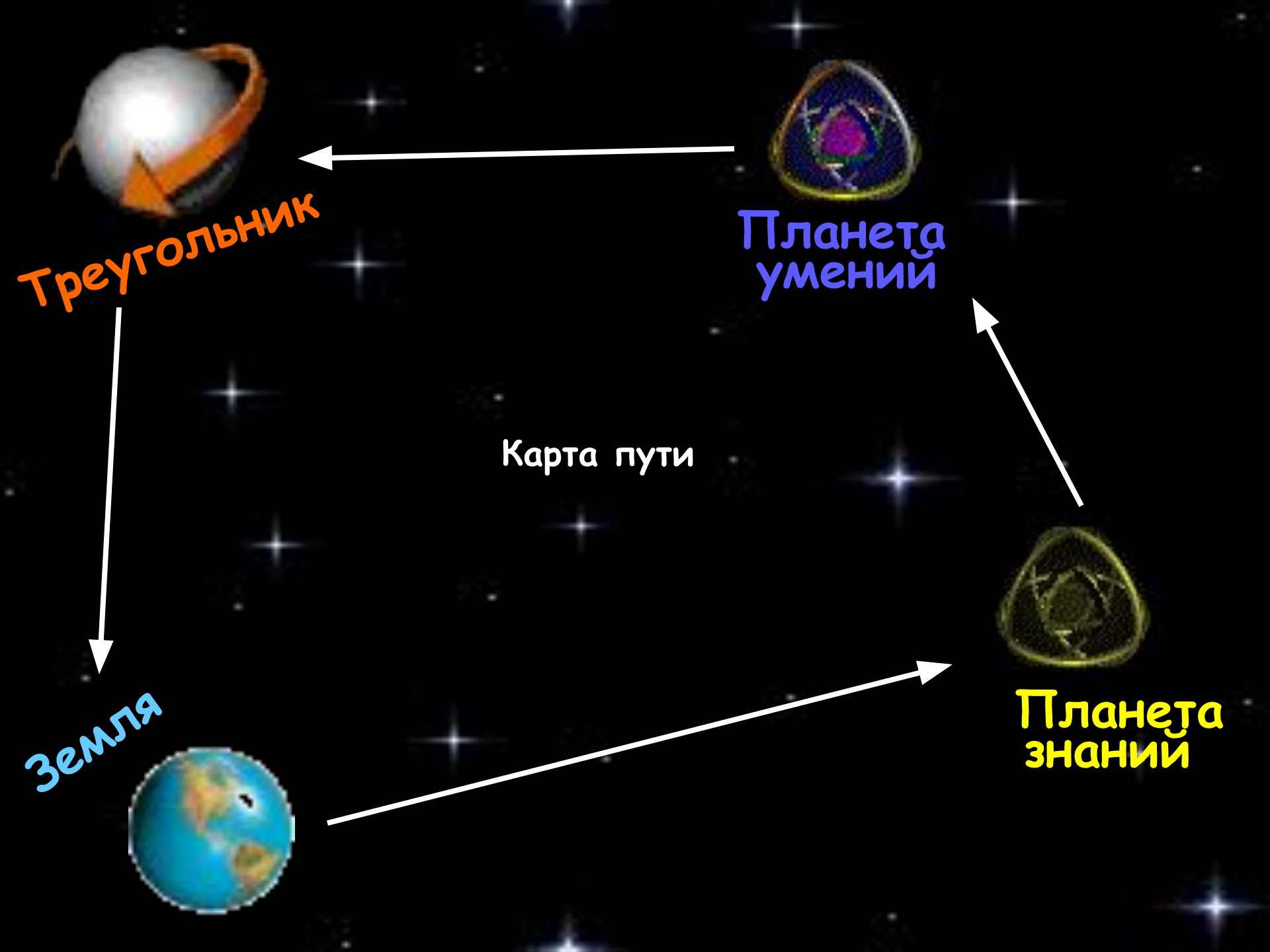
Треугольник
Планета умений
Карта пути
Земля
Планета знаний

Центр управления полетом

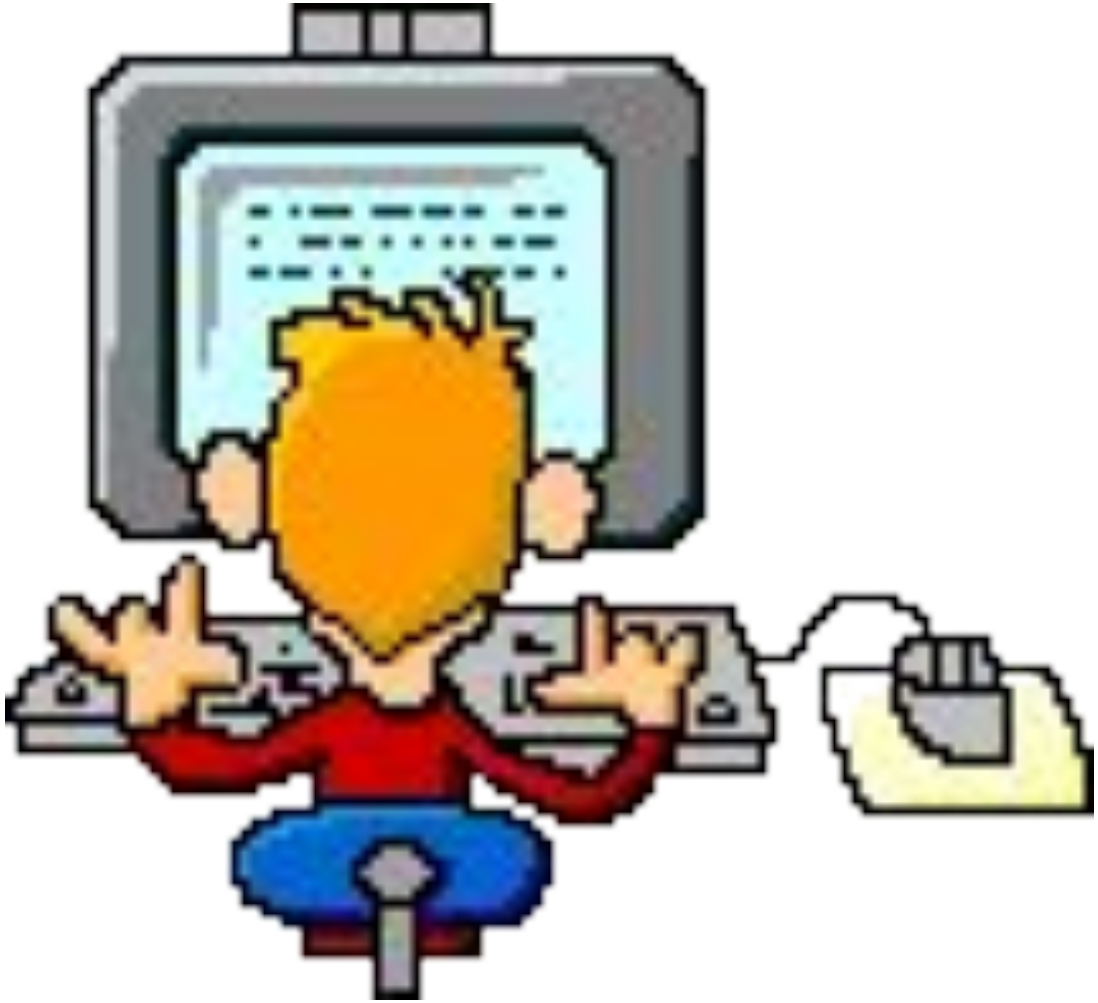

Проверка блока памяти

Какая фигура называется треугольником?

Что такое периметр треугольника?

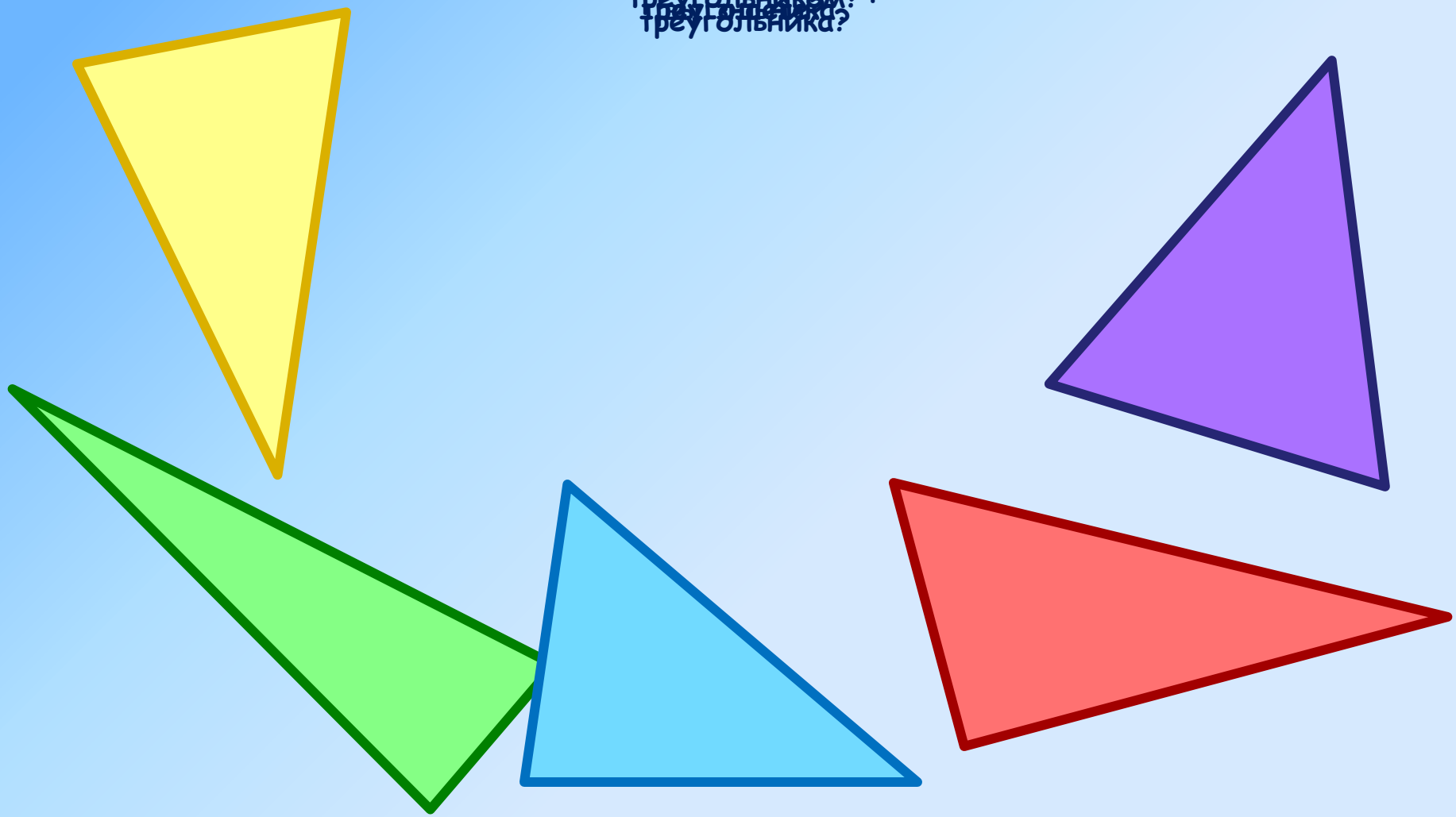

Какие виды треугольников вы знаете?

1

2

ВЕРНО!

3

4

5

Пуск

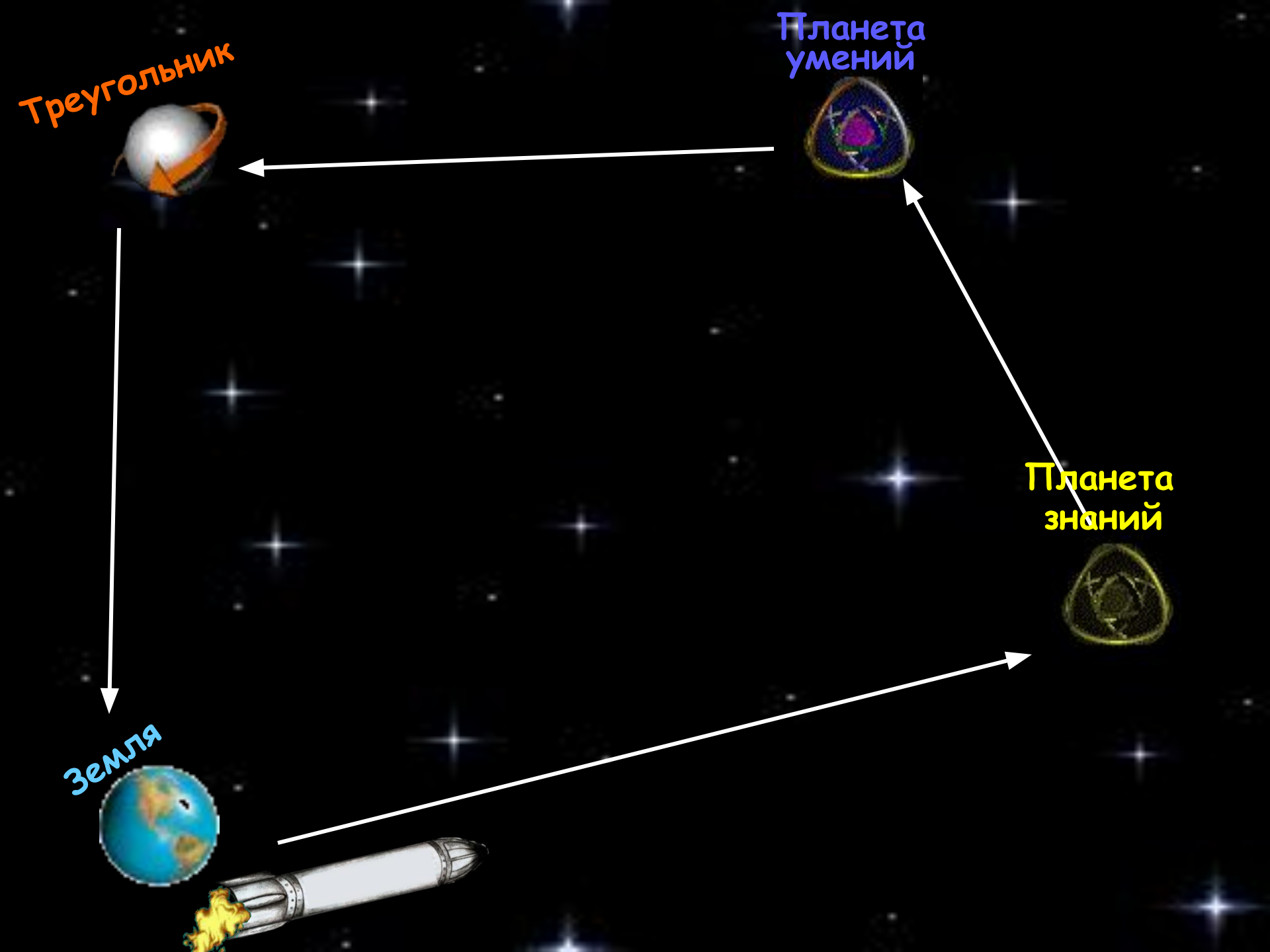
Треугольник
Планета умений
Планета знаний
Земля

Планета знаний

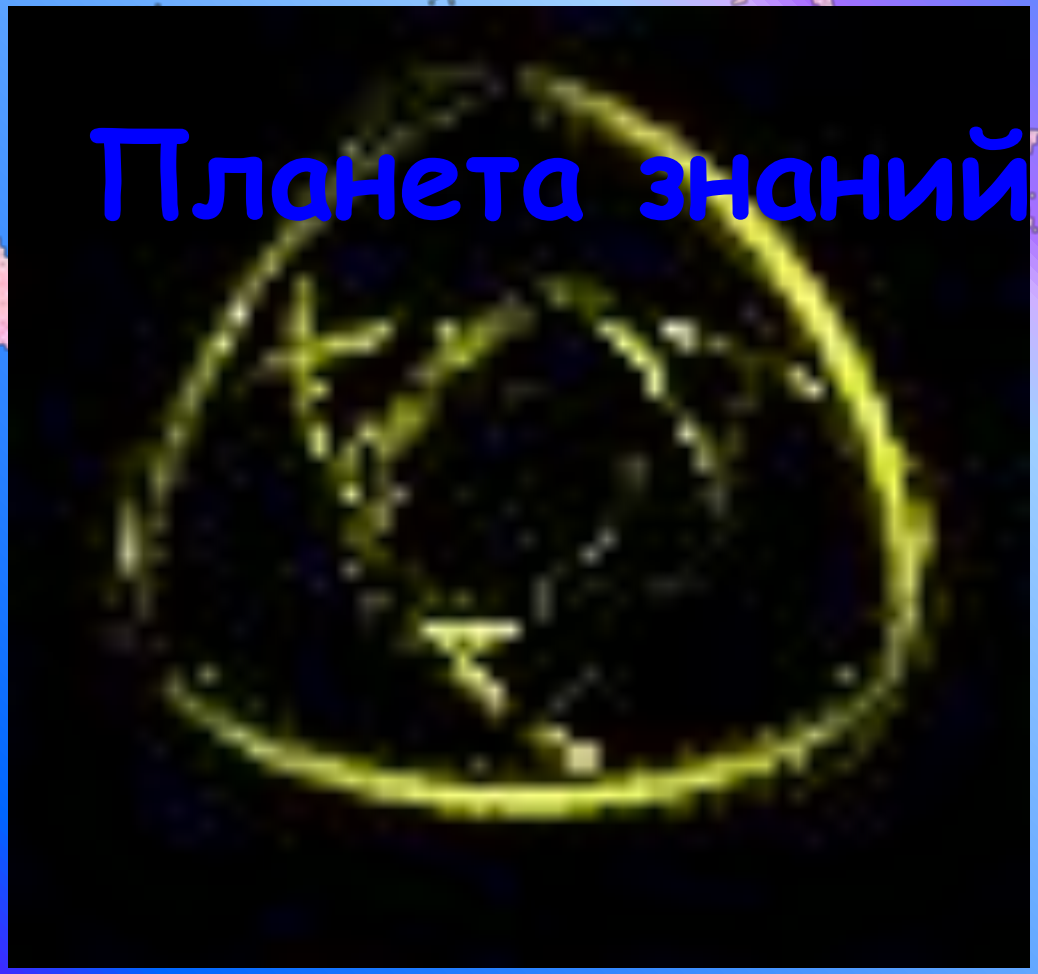

Заполни пропуски

1. В равных треугольниках против соответственно равных углов лежат __равные стороны__.

2. Отрезок, соединяющий вершину треугольника с серединой противоположной стороны, называется __медианой__ треугольника.

3. Треугольник называется __равнобедренным__, если две его стороны равны.

4. Треугольник ,все высоты которого равны, является __равносторонним__.

5. В равнобедренном треугольнике биссектриса, проведенная к основанию, является __высотой и медианой__.

6. Катет прямоугольного треугольника, лежащий __лежащий против угла 30º__, равен половине гипотенузы.

7.

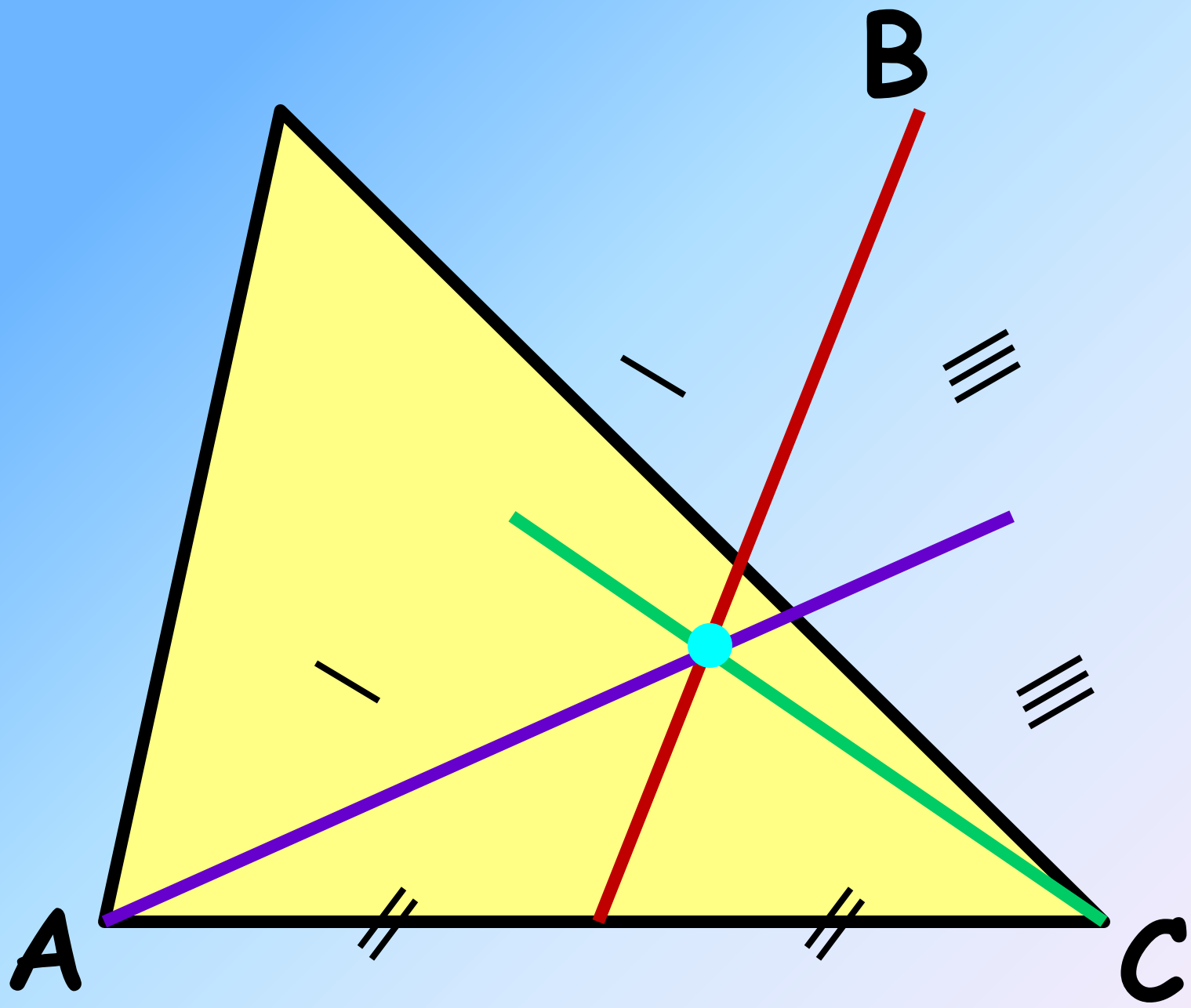

Если в треугольнике один угол тупой, то сумма двух других углов __меньше 90º__.

B
A
C

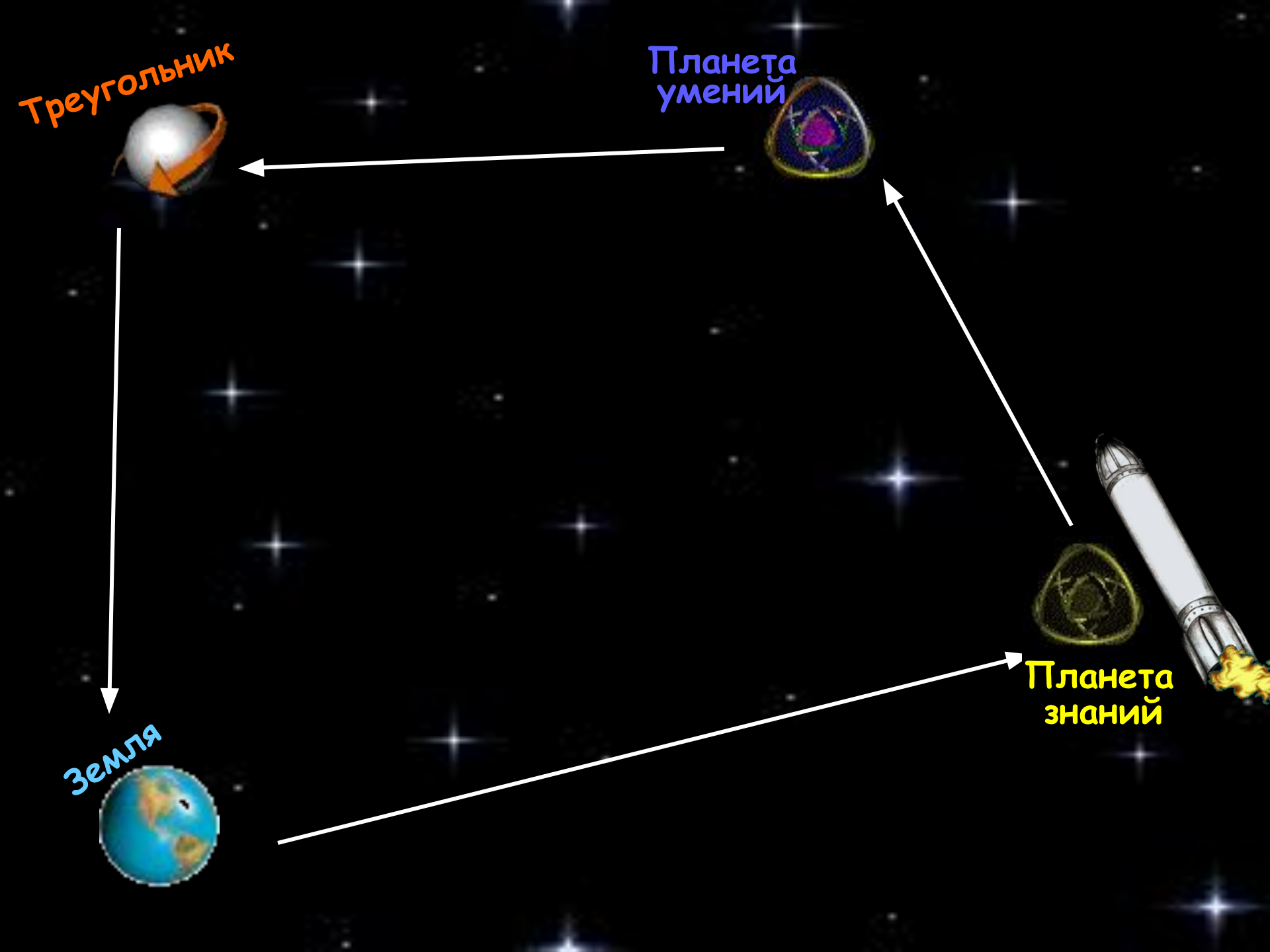
Треугольник
Планета умений
Планета знаний
Земля

Планета умений

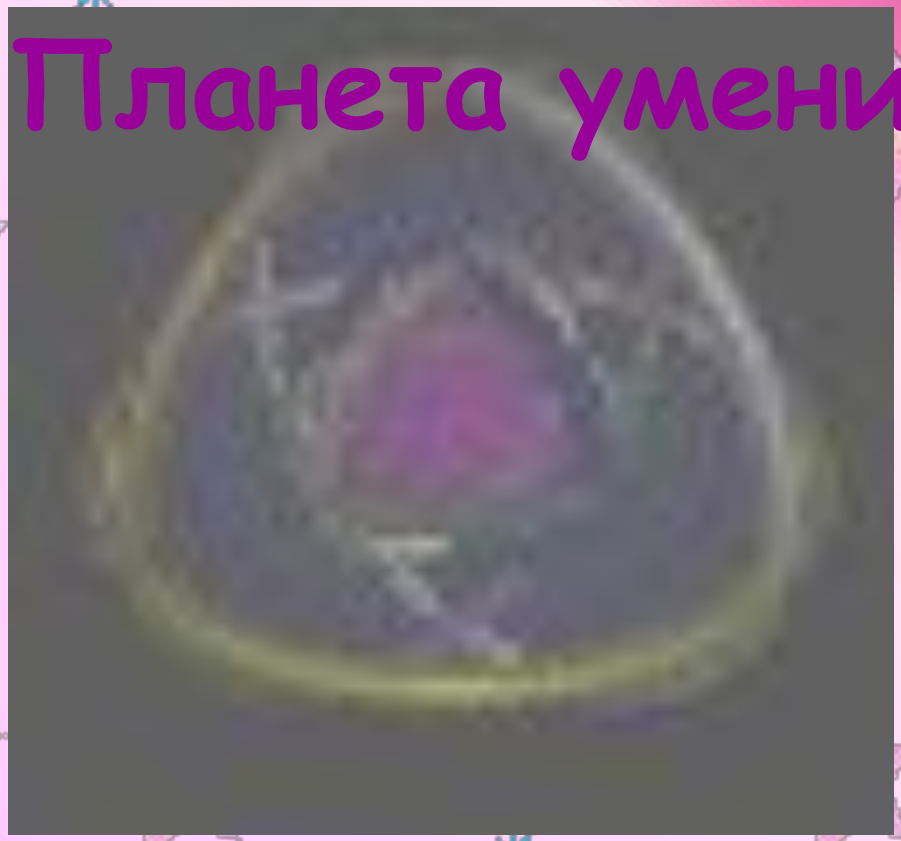

Задача 1.

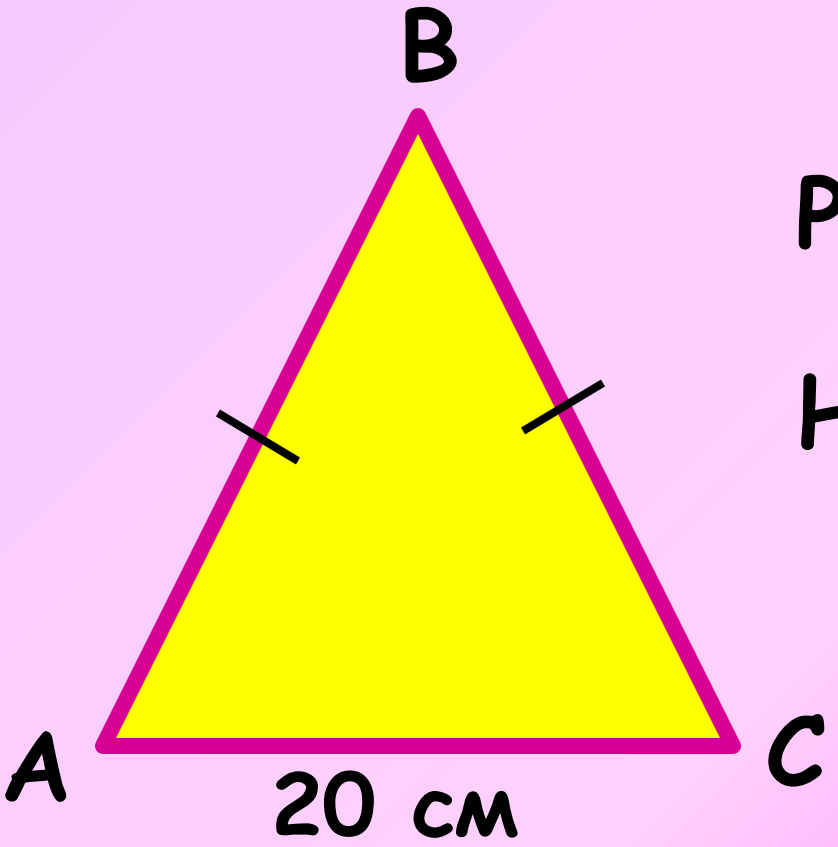

P_{ABC} = 56 см

Найти: AB и BC

Ответ: AB=BC=18 см

Задача 2.

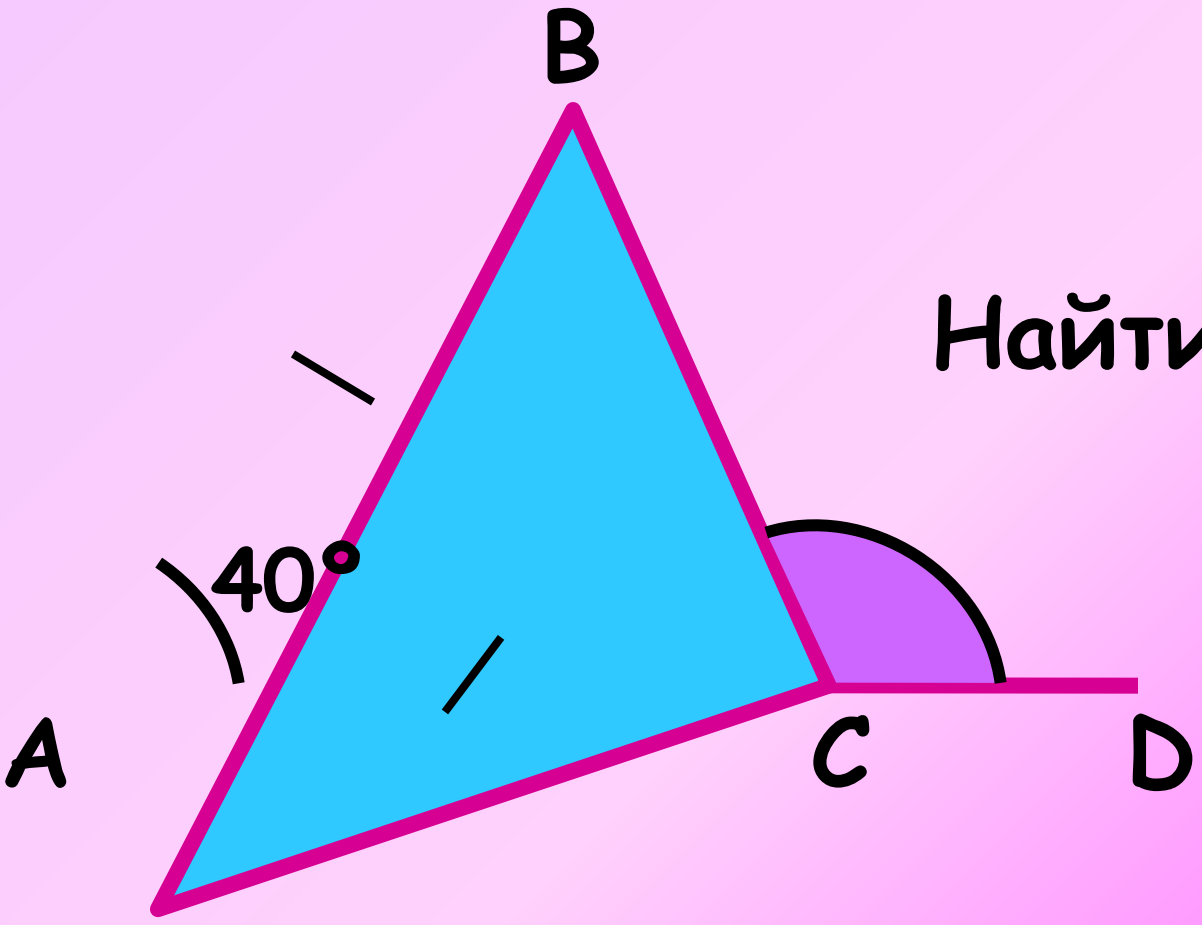

Найти: ∠ BCD

Ответ: ∠BCD=110°

Задача 3.

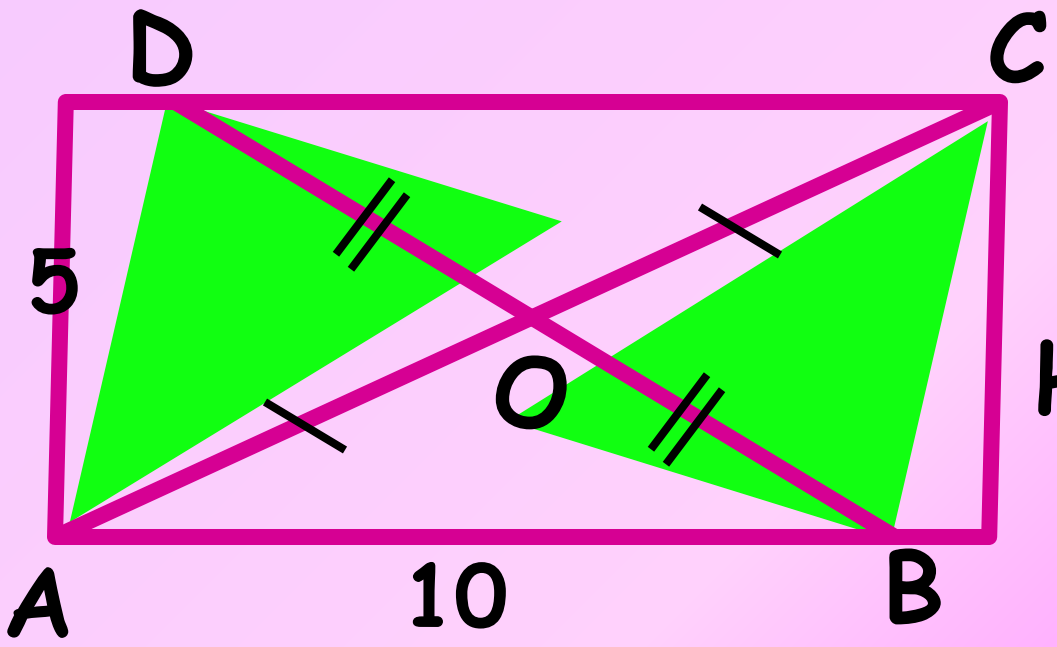

$\Delta DOA = \Delta COB$

Найти: P_{ABCD}

Ответ:30

Задача 4.

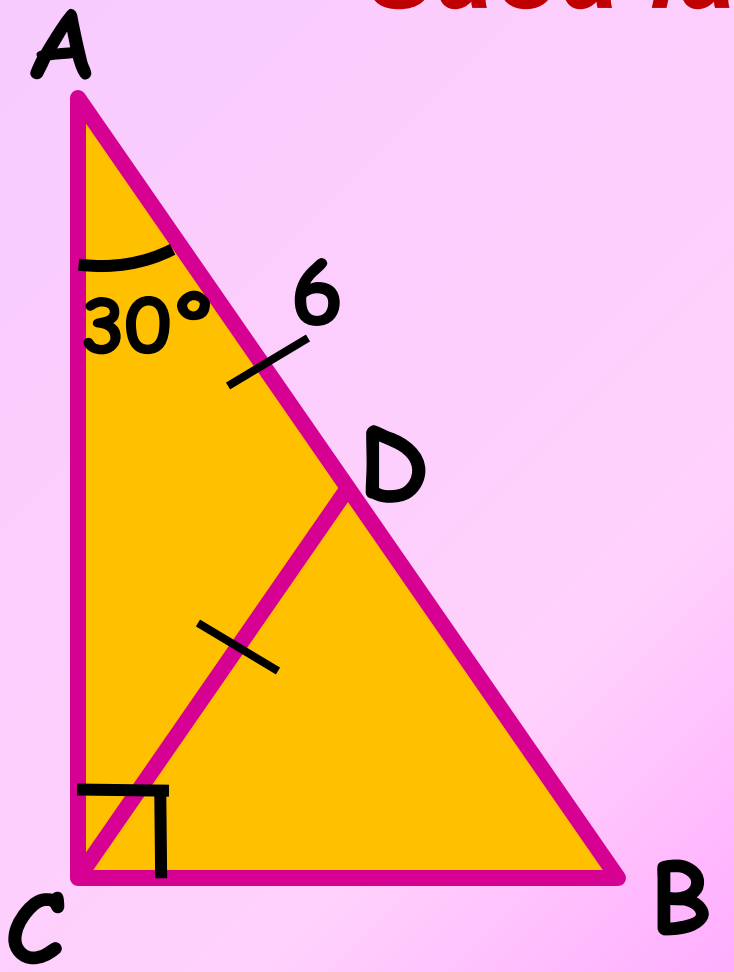

AD=CD=6 см

Найти: AB

Ответ:12

Счастливого пути!

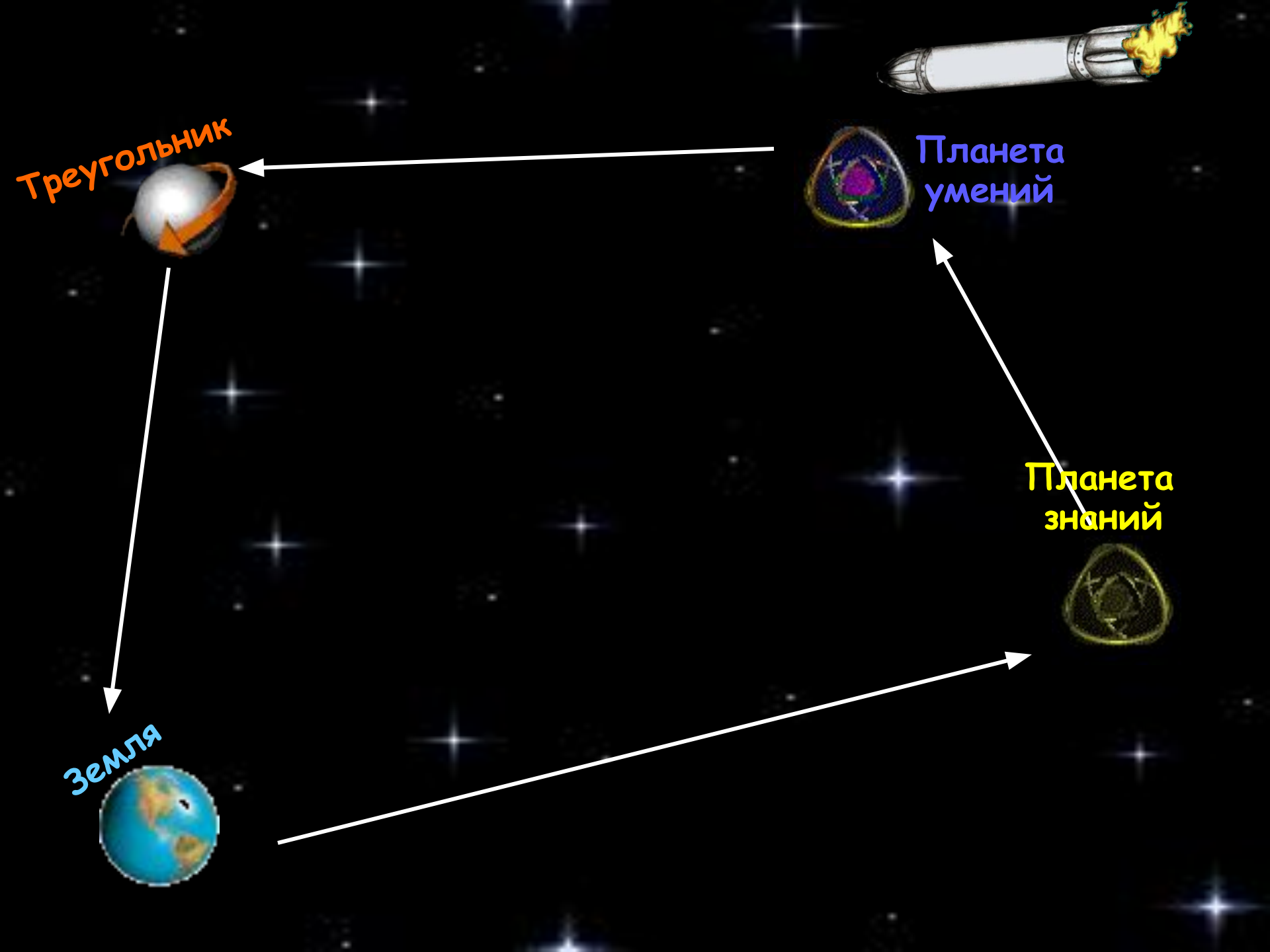
Треугольник
Планета умений
Планета знаний
Земля

Треугольник

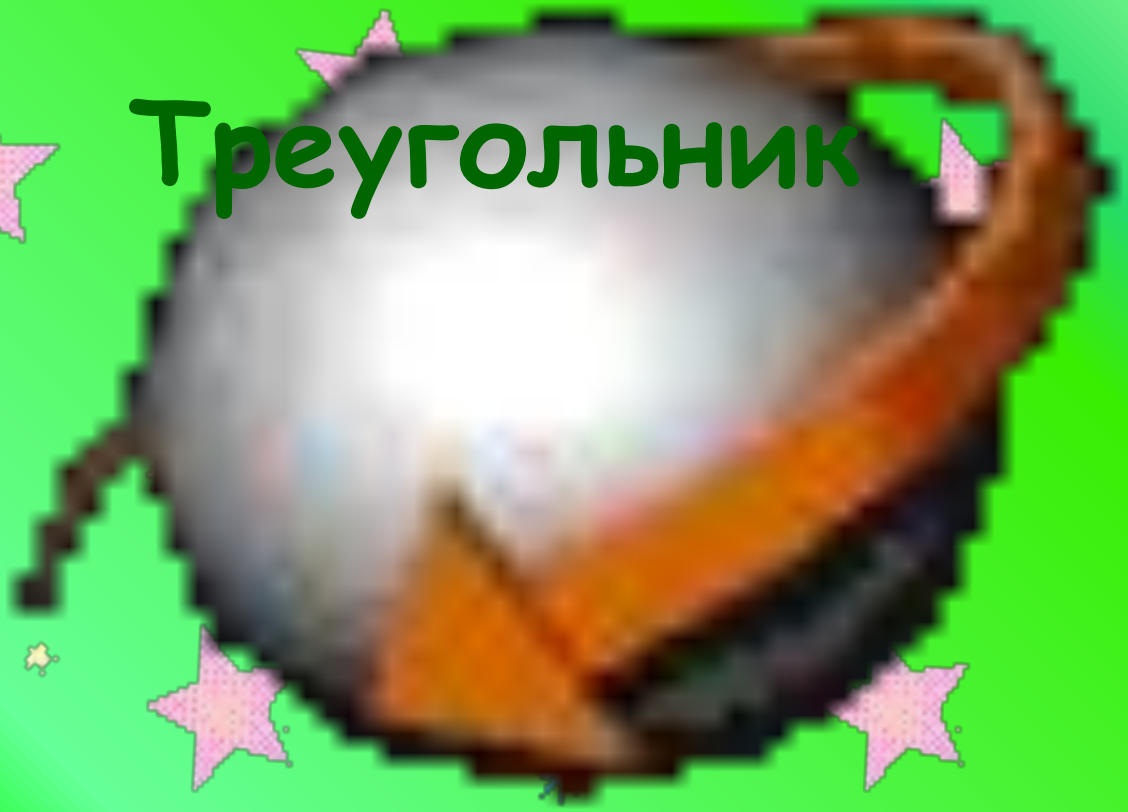

Добро пожаловать!

Самостоятельная работа.

1. Время выполнения – 15 минут.
2. Задачи оформляются в тетради.
3. В лист контроля записываются ответы к задачам.
4. Проводится взаимопроверка: если ответ к задаче верный, то проверяющий ставит 3 балла в лист контроля.
5. Тетрадь сдается в ЦУП для проверки

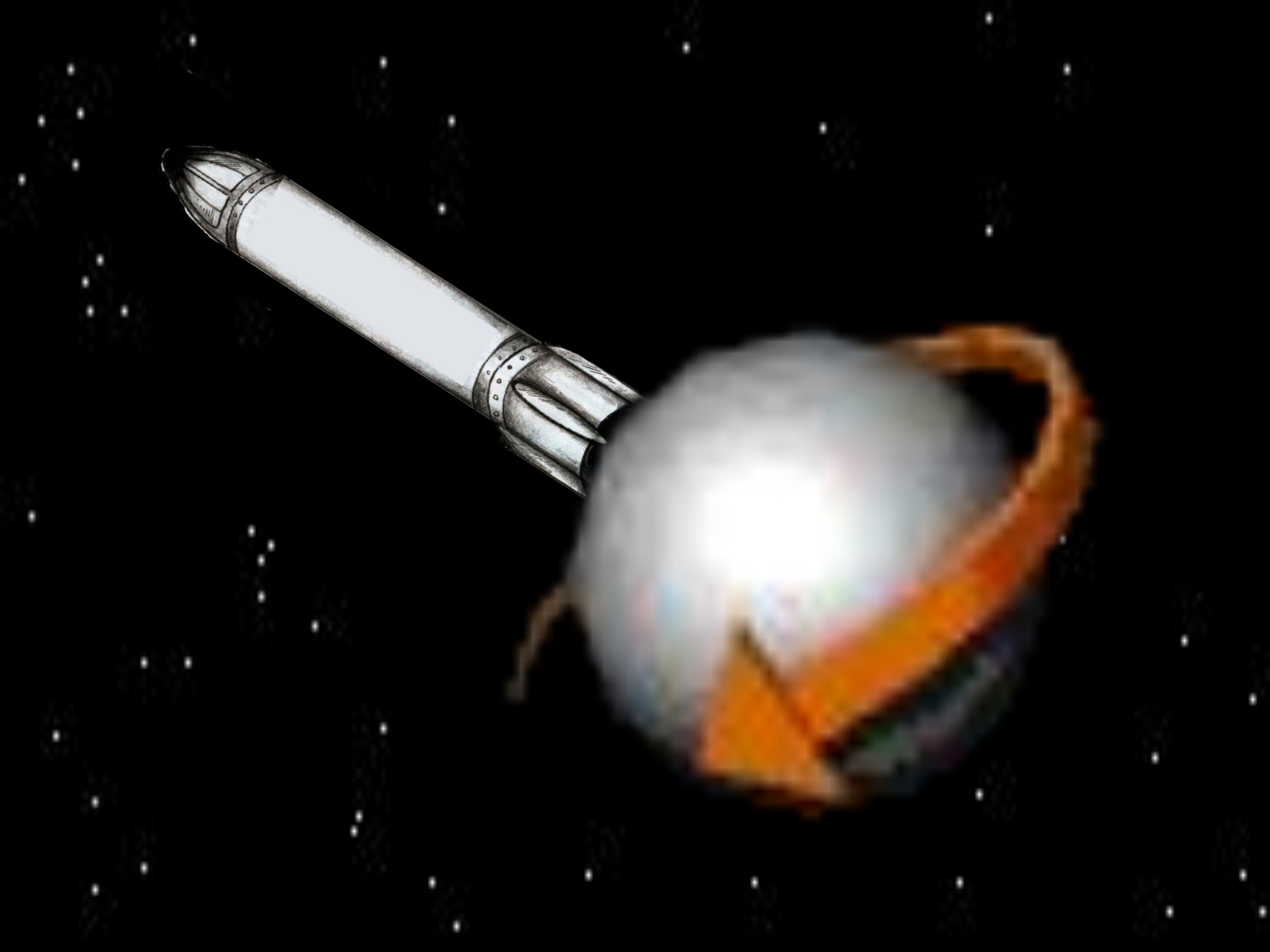

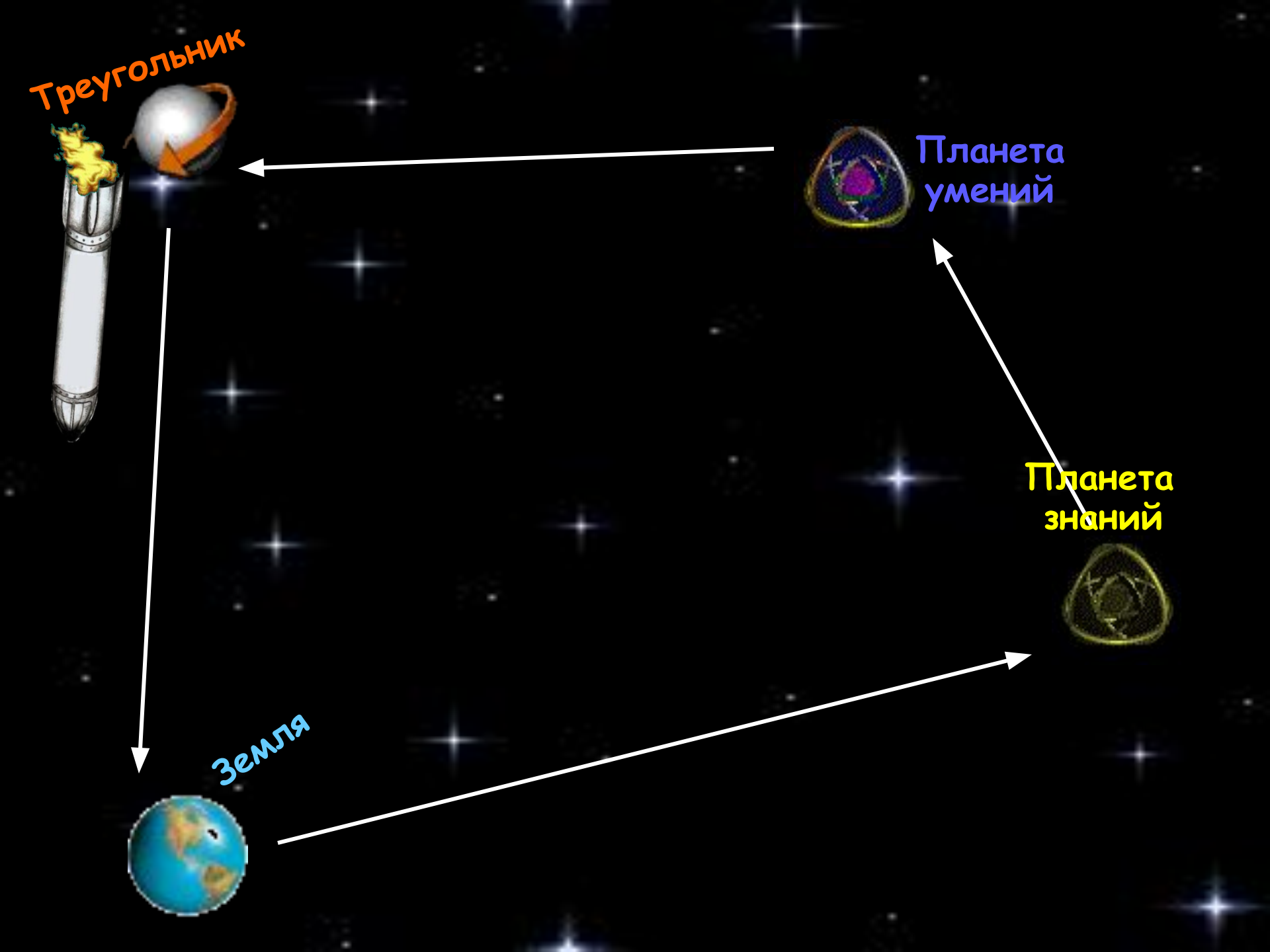
Треугольник
Планета умений
Планета знаний
Земля

Задачи полета

выполнены успешно!

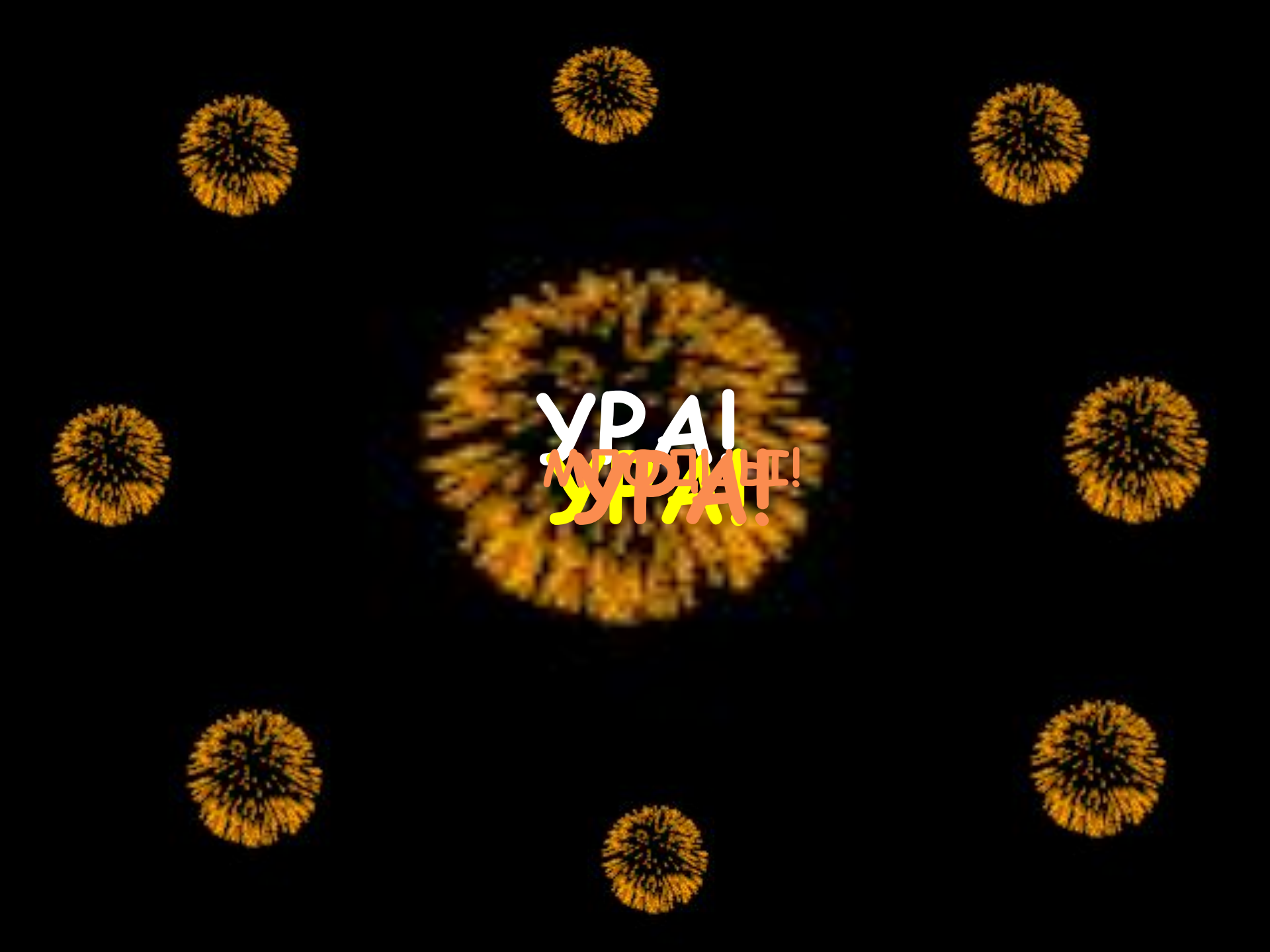
УРА!
УРА!
УРА!

Сводная таблица результатов

Фамилия, имя	I	II	III	Баллы	Оценка
1.					
2.					
3.					
4.					
5.					
6.					
7.					
8.					
9.					
10.					
11.					
12.					
13.					
14.					
15.					
16.					
17.					
18.					
19.					
20.					
21.					
22.					
23.					
24.					
25.					
26.					
27.					