Действия с десятичными дробями

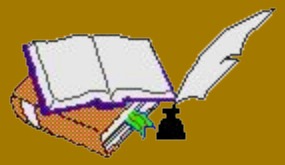

Цель урока:
Знания иметь отличные по теме «Дроби десятичные»

Урок – проект
подготовлен учениками 5б класса
МБОУ «СОШ №6» г.Усинска
и учителем математики Мрясевой О.З.

Этапы урока

- Из истории возникновения десятичных дробей
- Математическое лото
- Контрольный тест
- Логические задачи

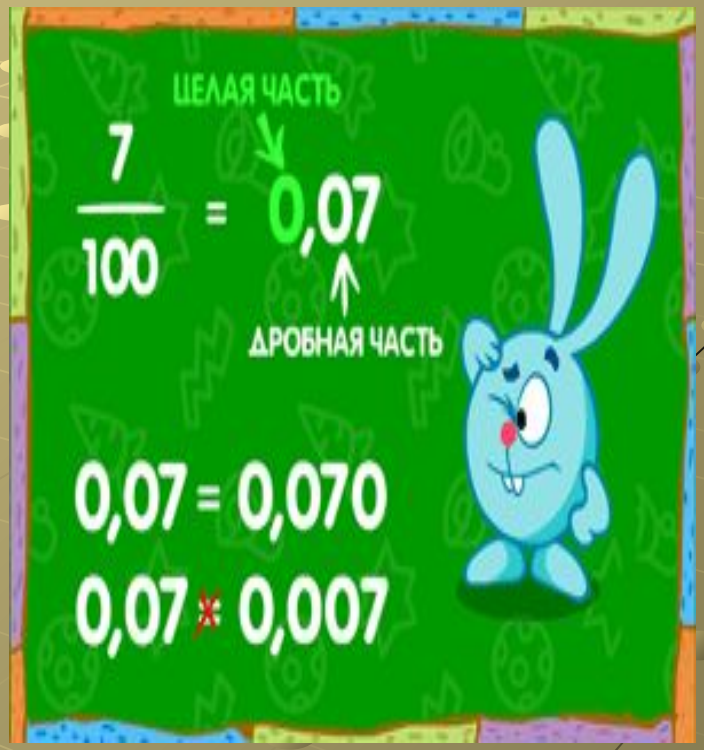

•Из истории возникновения десятичных дробей

В 15 веке самаркандский ученый Аль-Каши в трактате «Ключ к арифметике» разработал полную теорию десятичных дробей и подробно изложил правила действий с ними.

Голландский ученый Симон Стевин в своей книге «Десятая» (1585 году) описал арифметические действия с десятичными дробями.

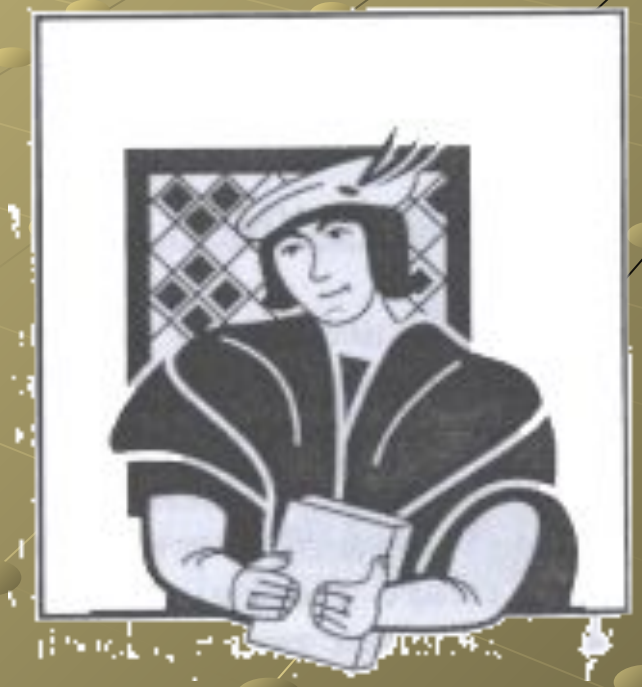

- В России учение о десятичных дробях изложил

Леонтий Филиппович Магницкий

в 1703 году в первом учебнике математики «Арифметика»

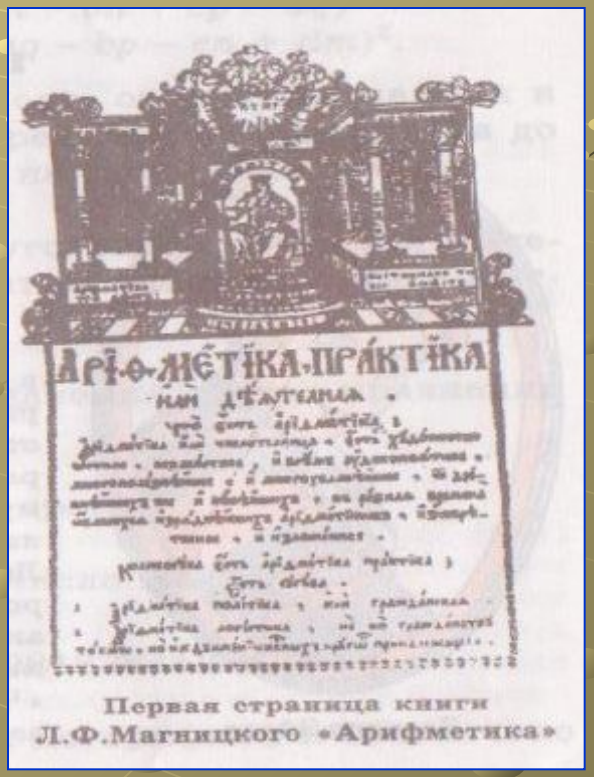

Первая страница книги Л.Ф.Магницкого «Арифметика»

- Математическое лото

Укажите правильный ответ

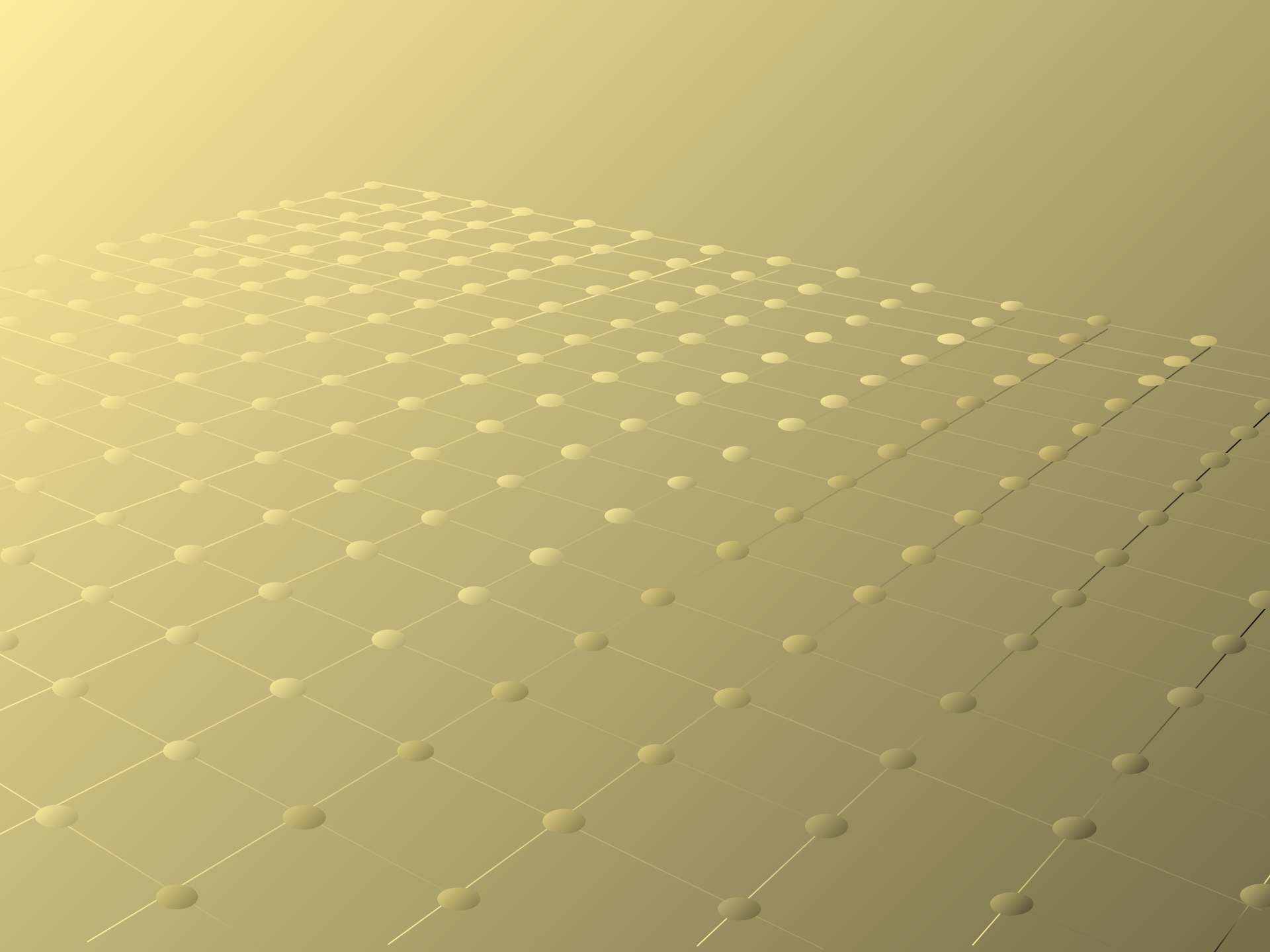

$$3\frac{7}{100} =$$

37,1

3,007

3,07

3,70

Вычислите, укажите правильный ответ

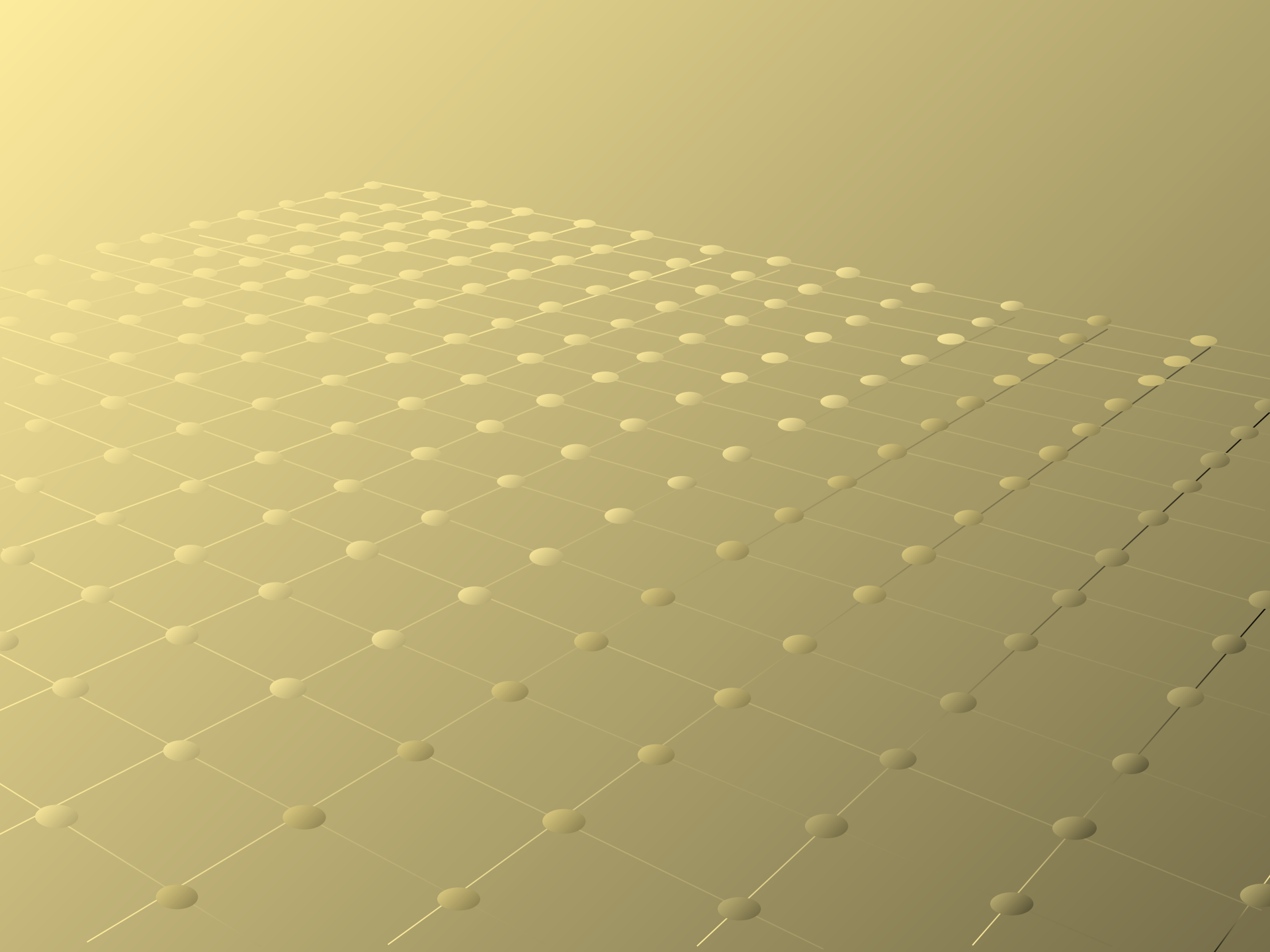

5,75 – 2,5

3,70	3,25	2,2	7,25

Вычислите, укажите правильный ответ

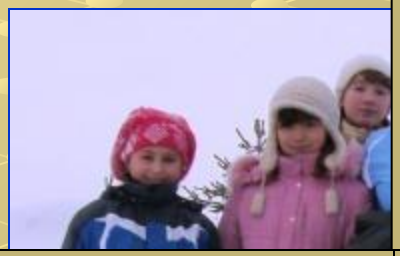

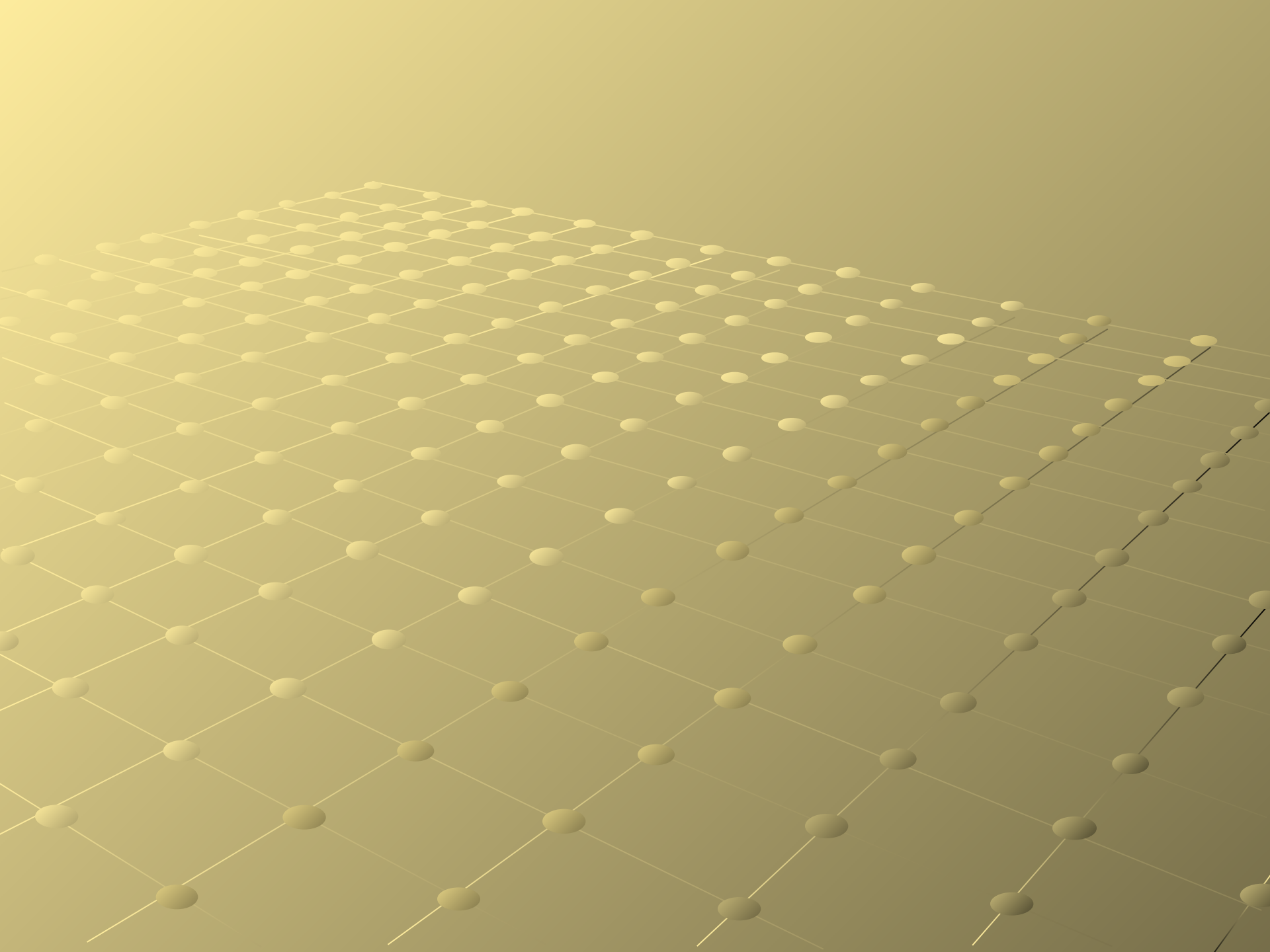

0,75 + 2,5

1	2,80	3,80	3,25

Вычислите, укажите правильный ответ

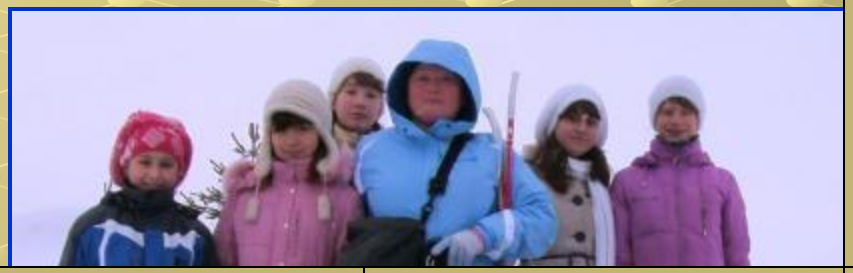

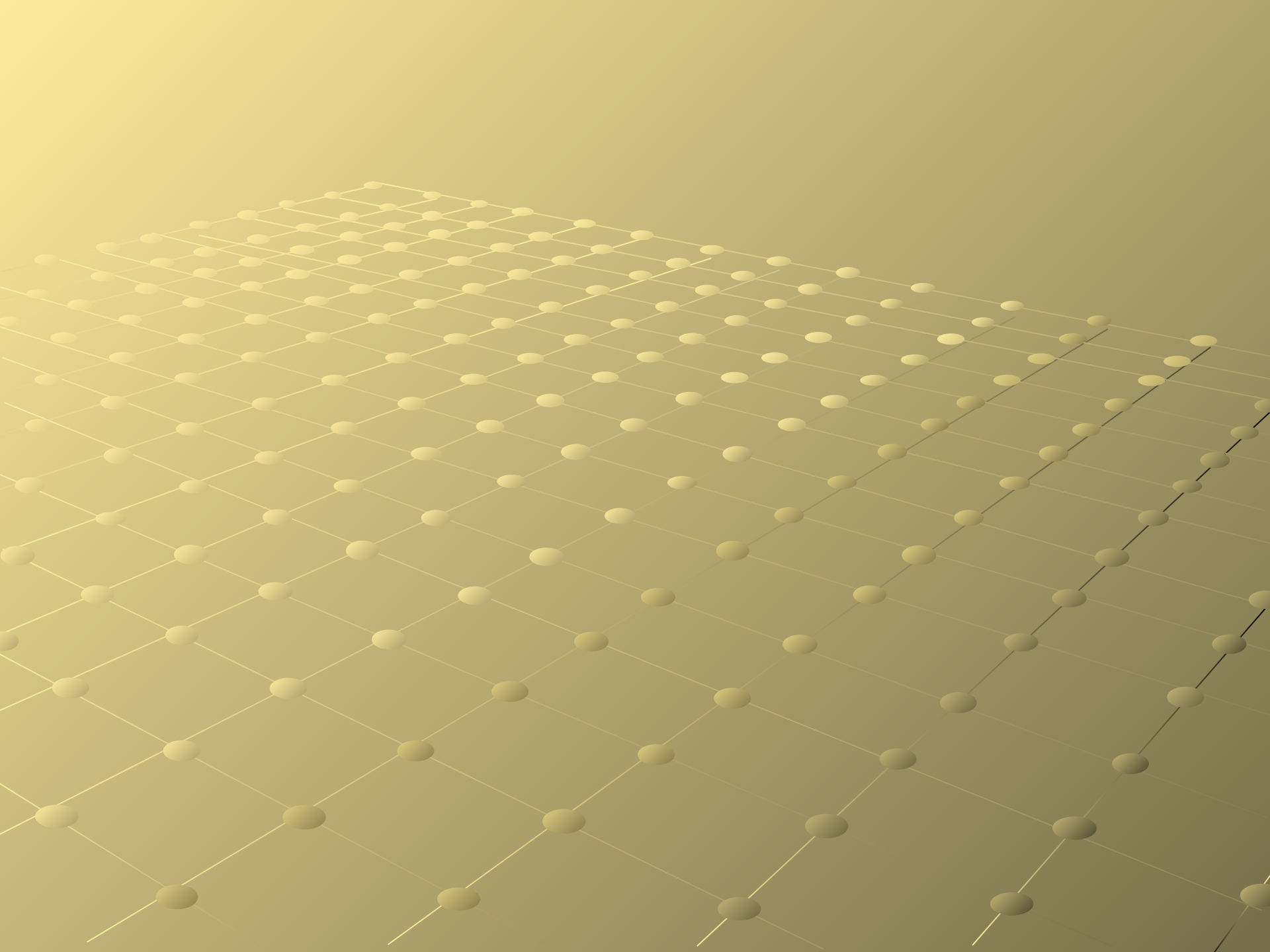

0,3 *12

0,03 **3,6** **0,36** **36**

Вычислите, укажите правильный ответ

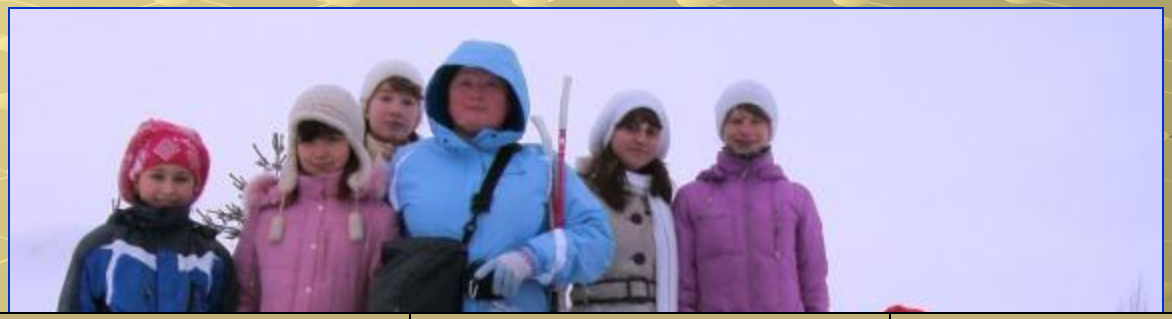

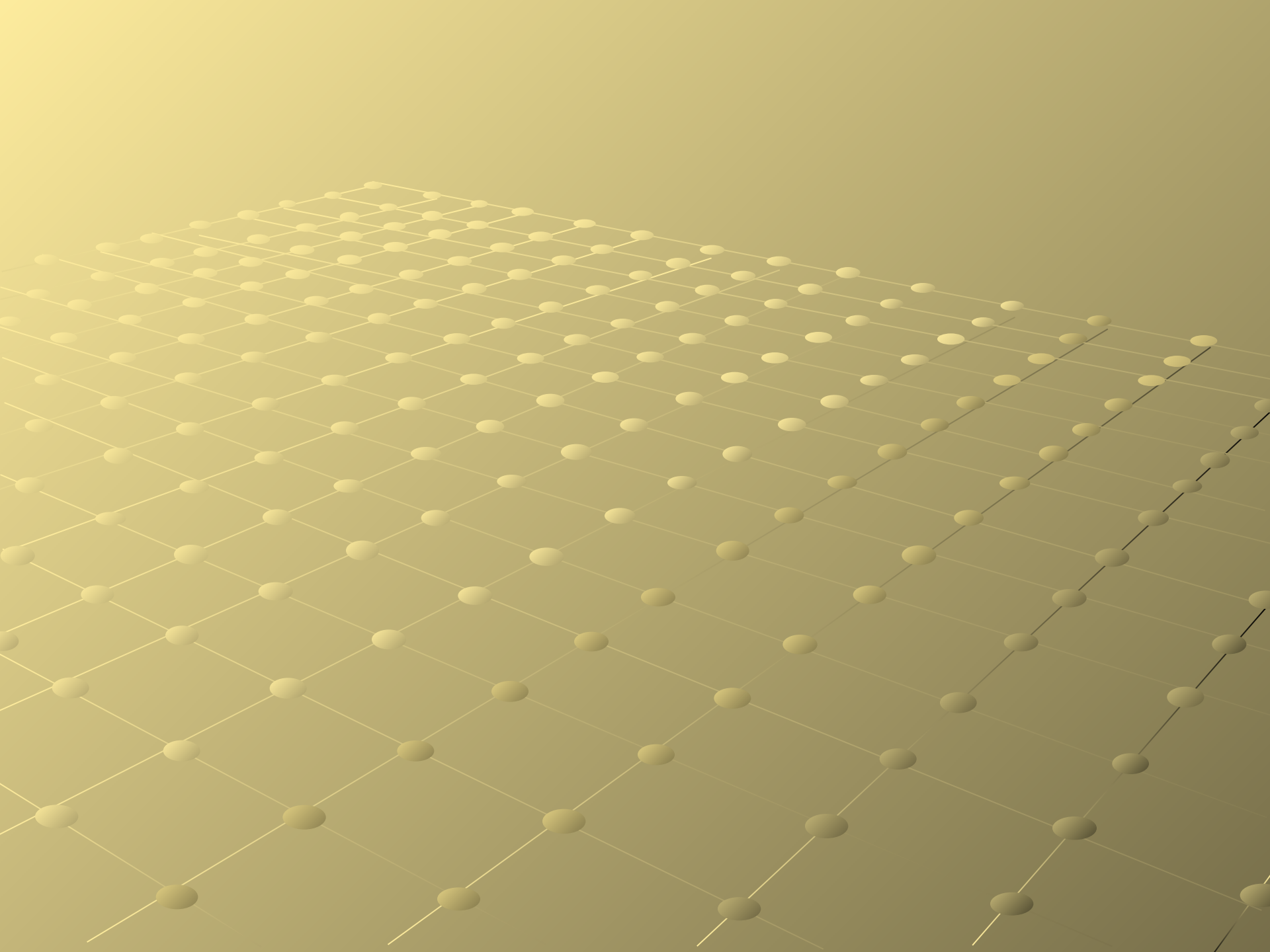

0,5 * 0,3

0,15 **1,5** **15** **0,015**

Вычислите, укажите правильный ответ

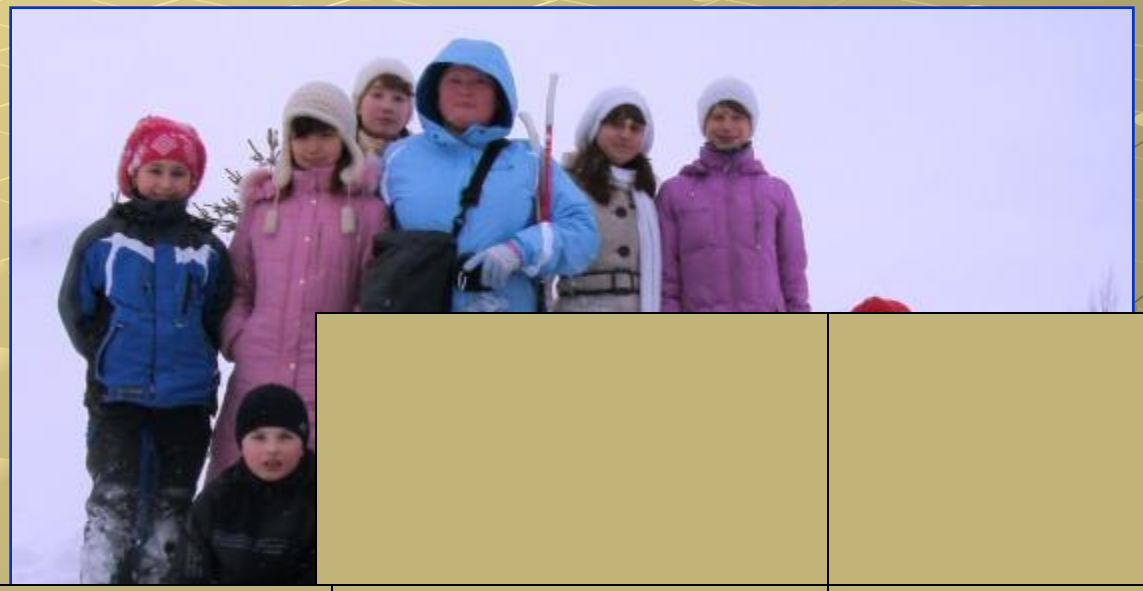

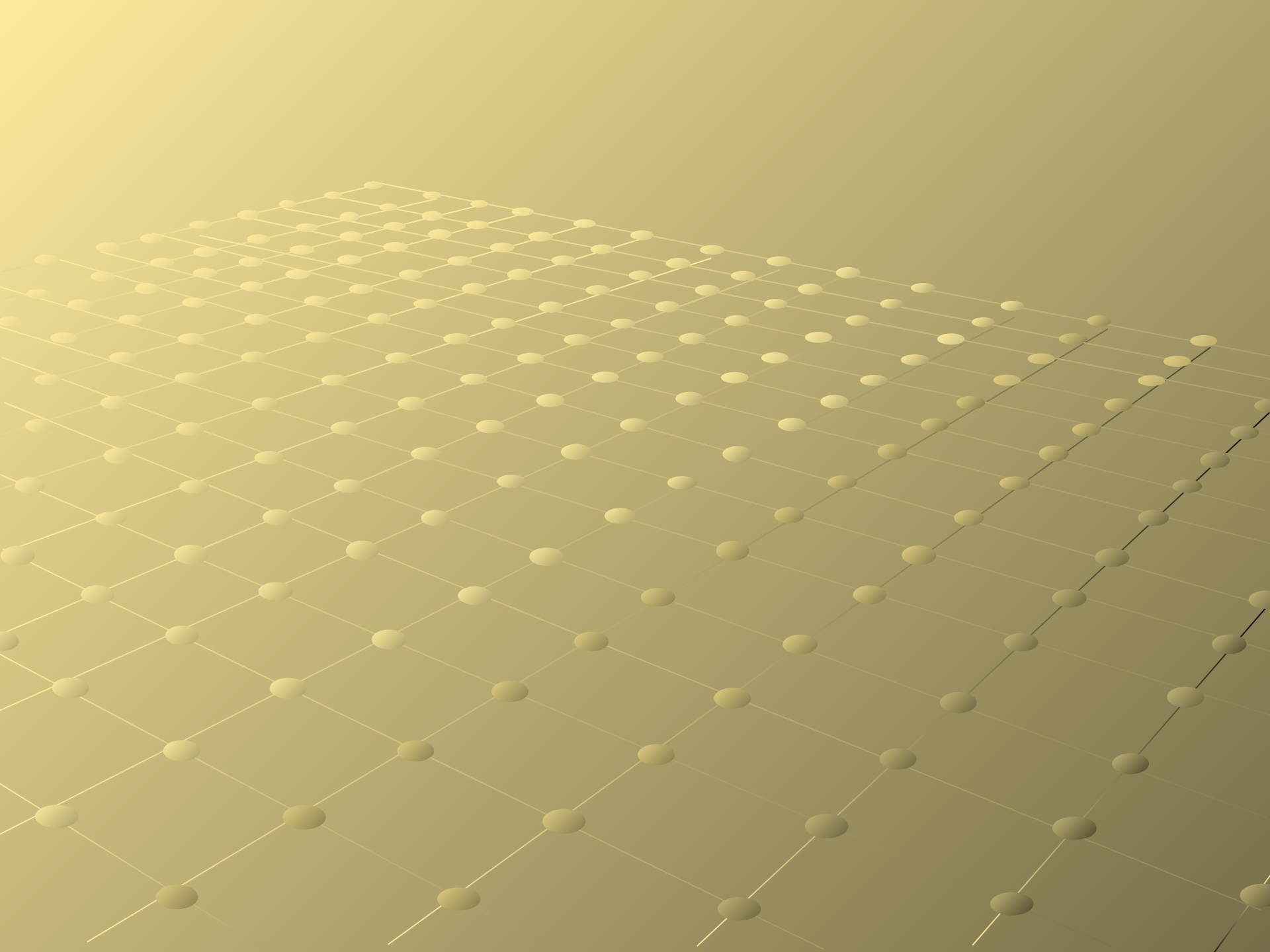

82,15 * 0,1

821,5	0,8215	8,215	821,5

Вычислите, укажите правильный ответ

6,36 : 3

21,2	2,06	0,212	2,12

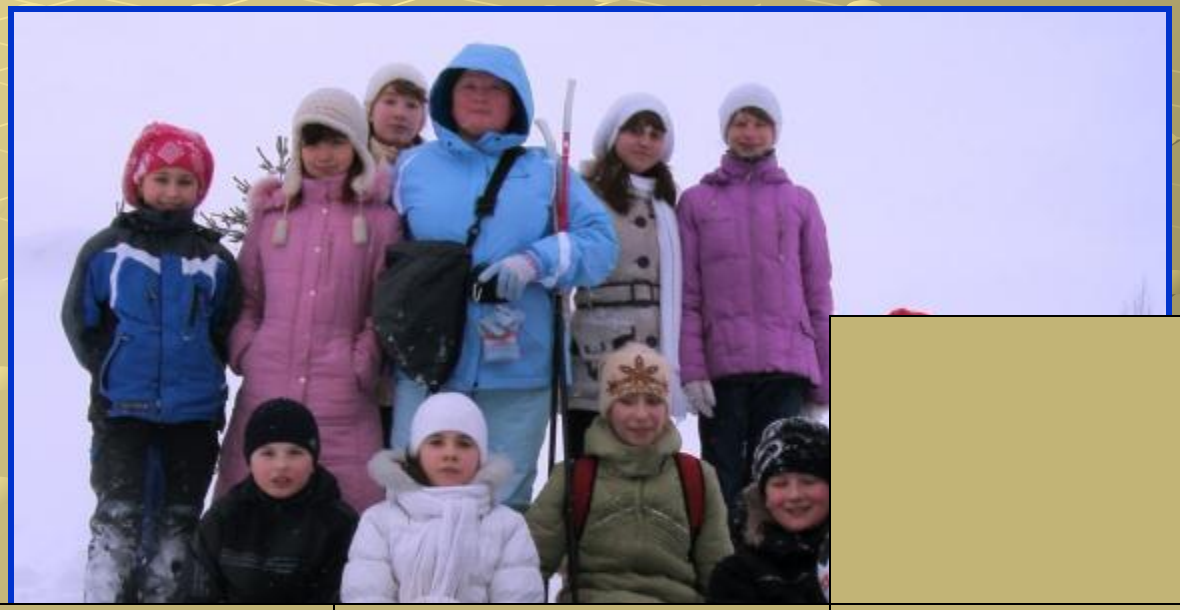

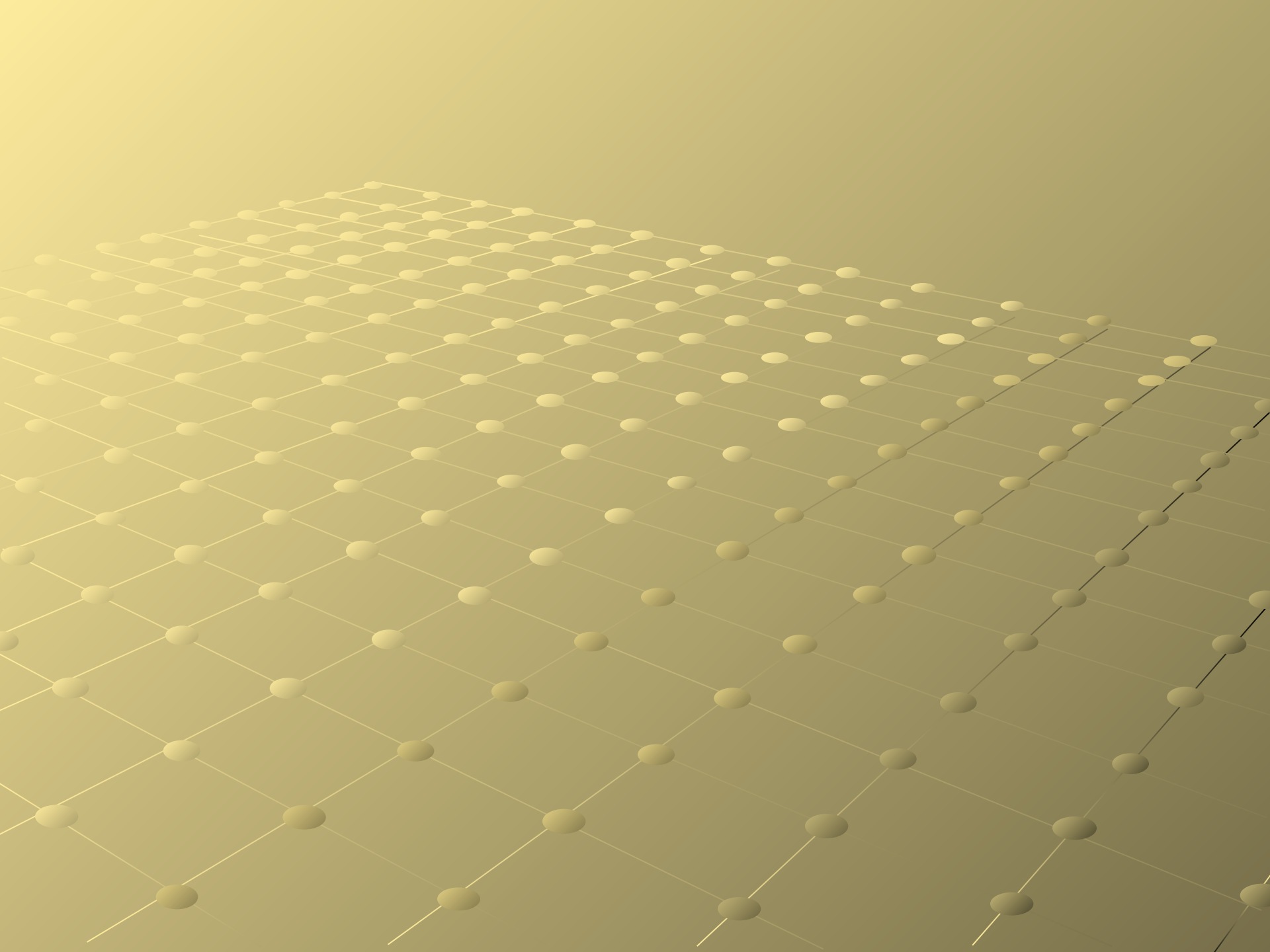

Вычислите, укажите правильный ответ

12,36 : 6

2,6	2,06	0,6	20,1

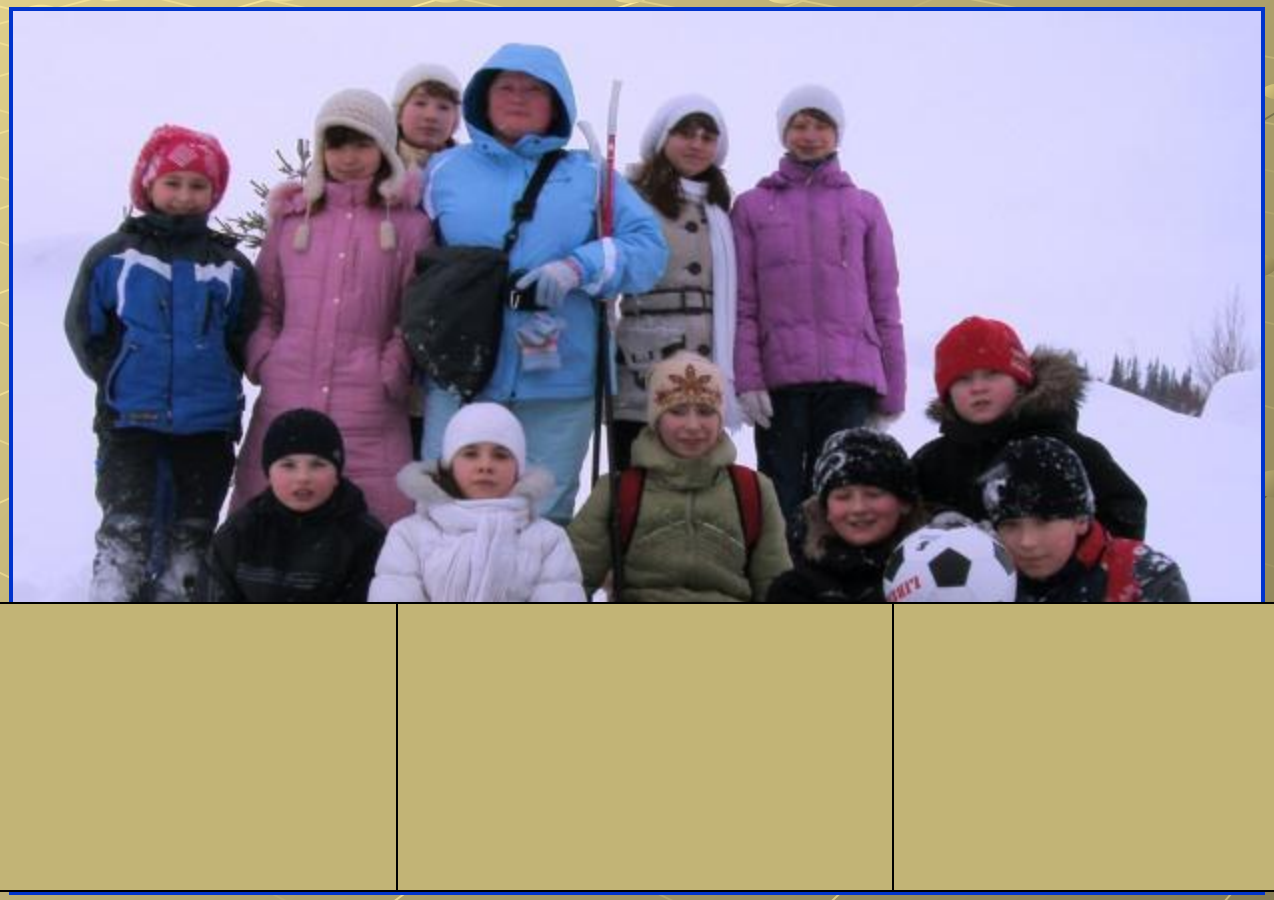

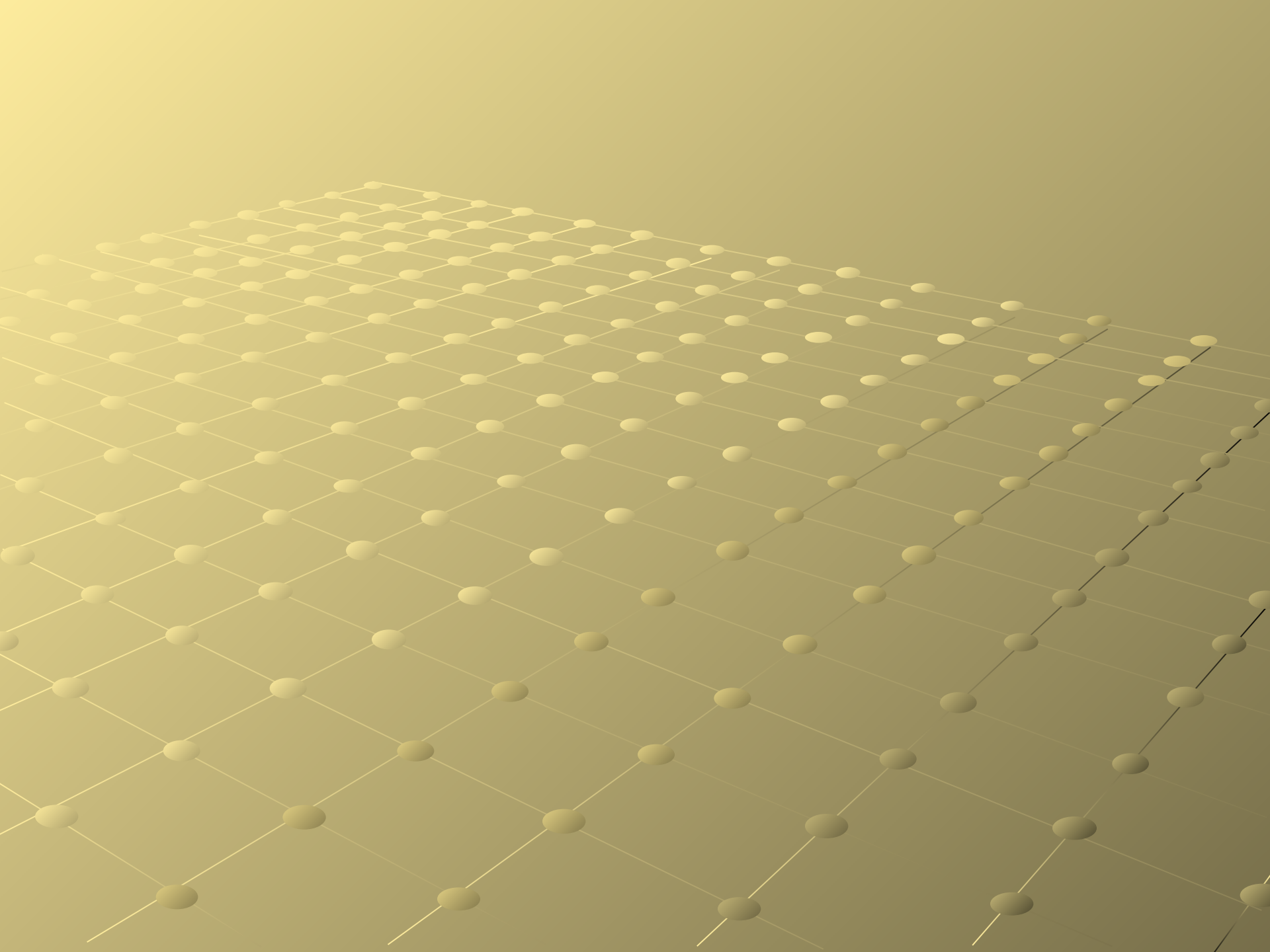

Округлите число до десятых, укажите правильный ответ

25,481

30	25,48	25,4	25,5

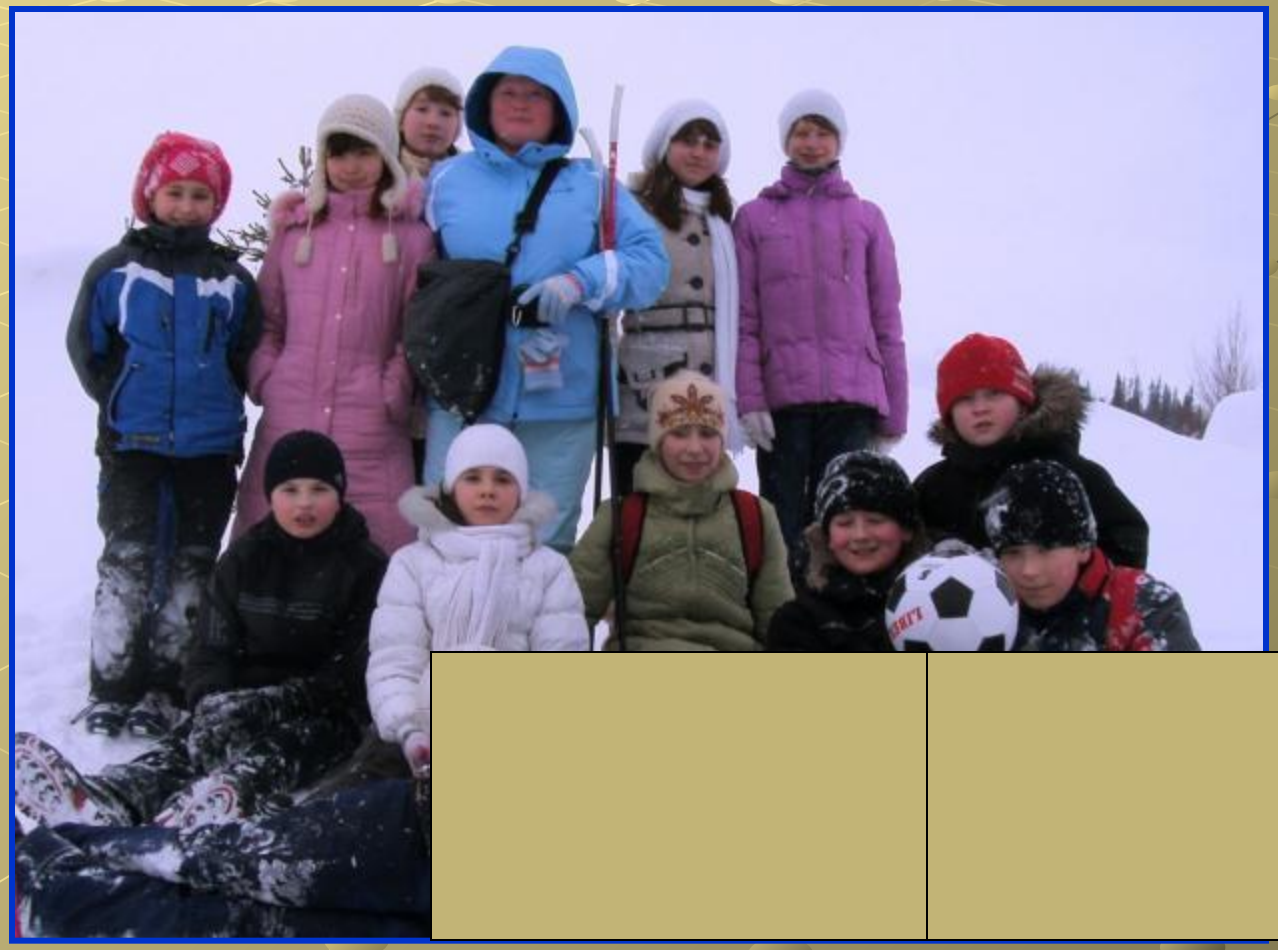

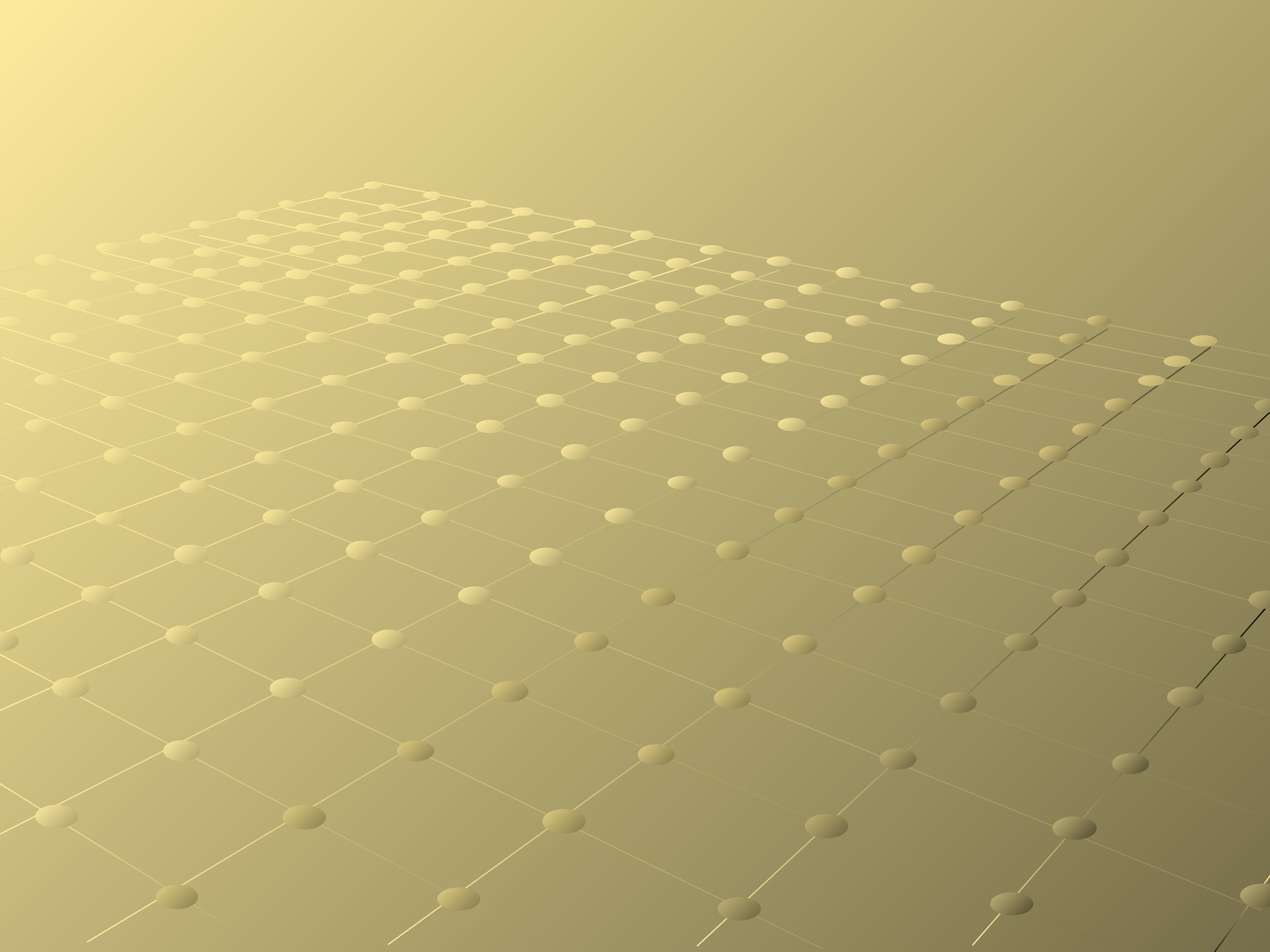

МОЛОДЦЫ!

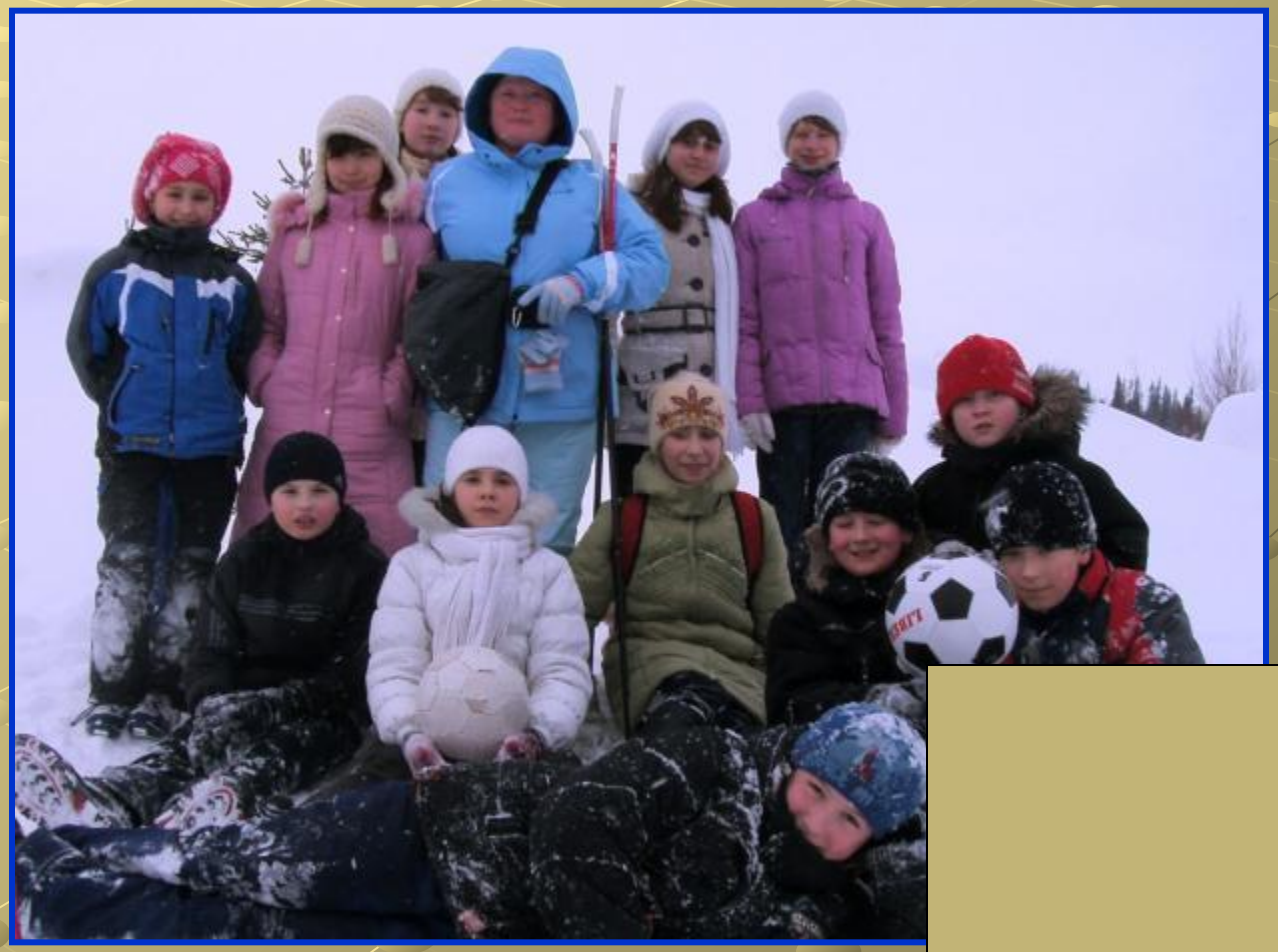

Это интересно

- Все зимние виды спорта, включая лыжный, очень полезны для полноценного роста и развития мальчишек и девчонок.
- Морозный воздух **в 1,5 раза** богаче кислородом, чем летний. К тому же содержит отрицательные ионы, которые тонизируют организм, укрепляют нервную и сердечно-сосудистую системы.

Контрольный тест

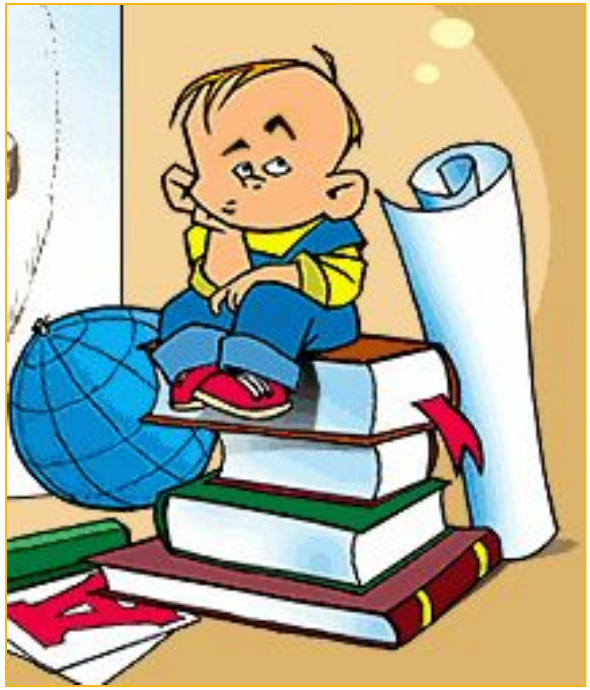

Продукты для отличника

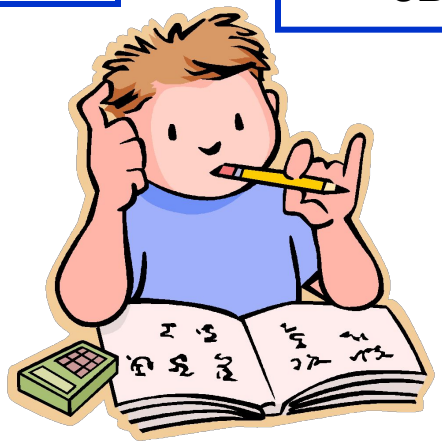

- Крепкая нервная система и способность к воспроизведению заученного материала

Нежирная говядина

Креветки

Твердый сыр

Печень

Продукты для отличника

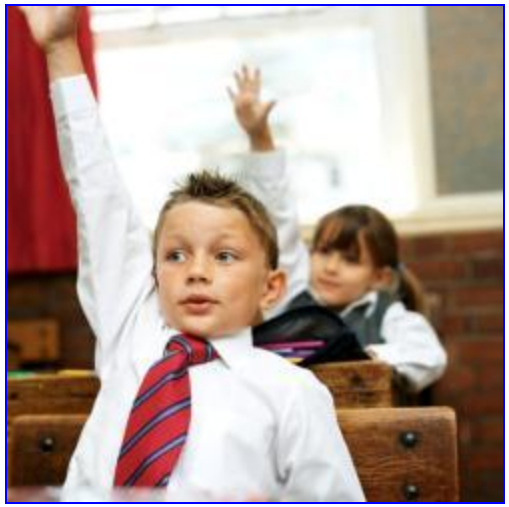

- **Великолепную память обеспечивает холин (витаминообразное вещество)**

Творог

Горох

Овсянка

Желтки яиц

Продукты для отличника

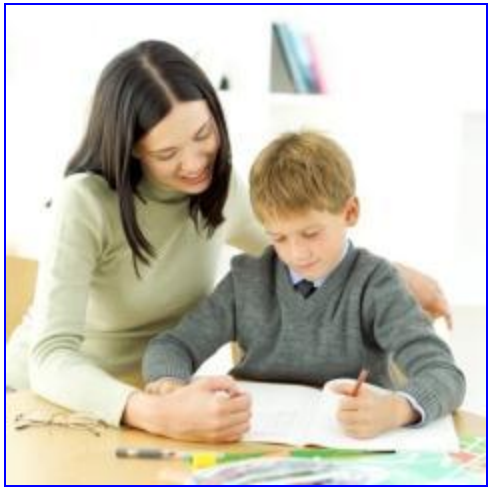

- **Работоспособность и усидчивость**

Зерновой хлеб

Зеленый лук

Гречка

Рыба

Логические задачи

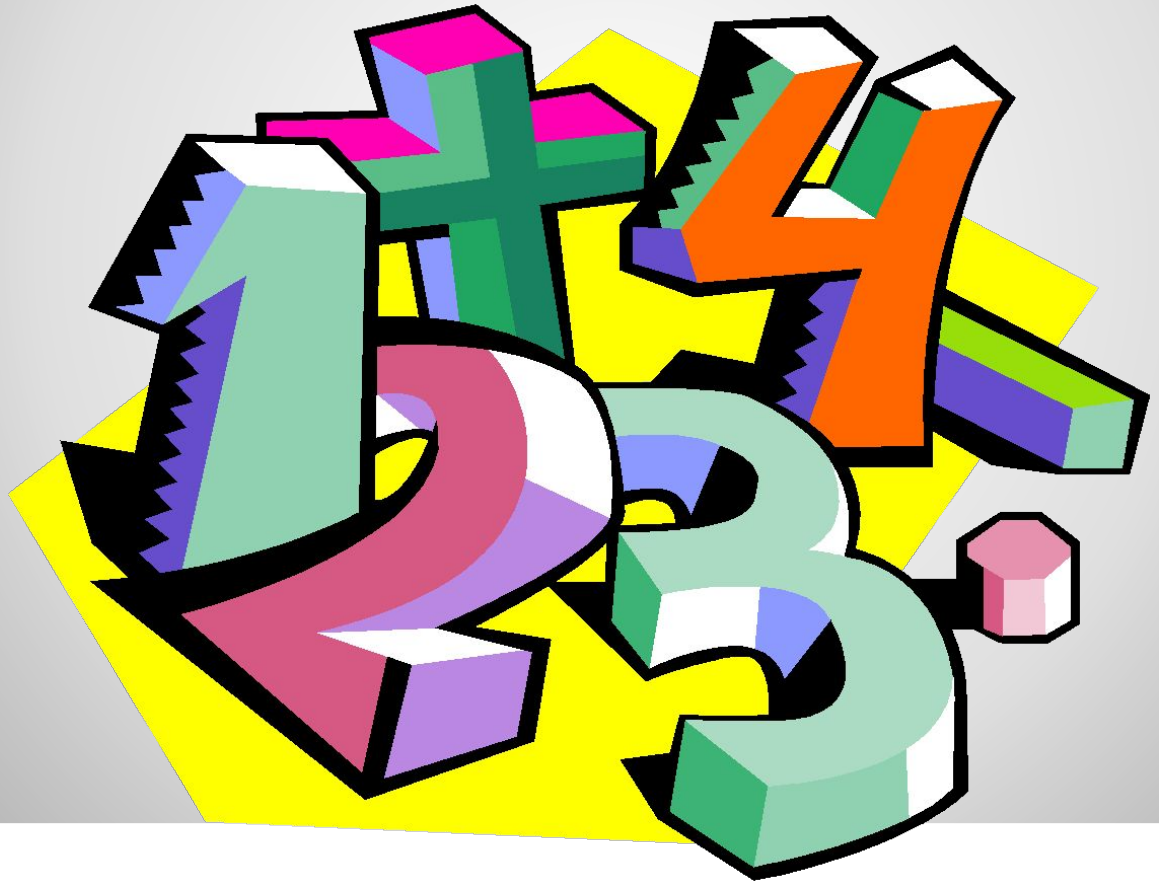

ЗАДАЧА 1

- **Найдите по рисунку неизвестное число**

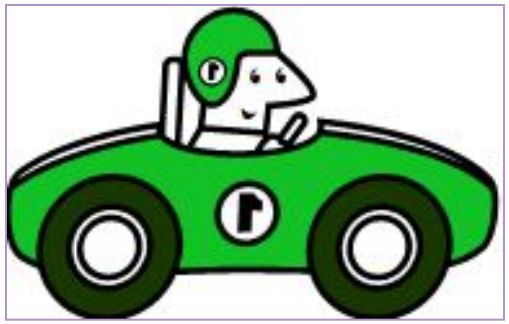

27,356

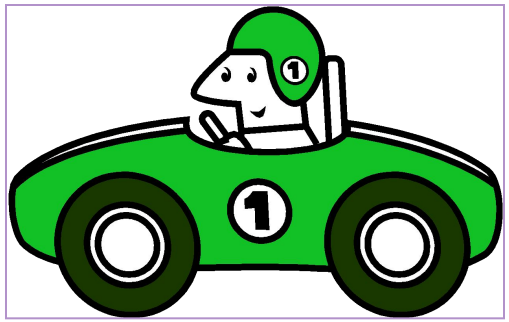

653?,72

ЗАДАЧА 2

3,49

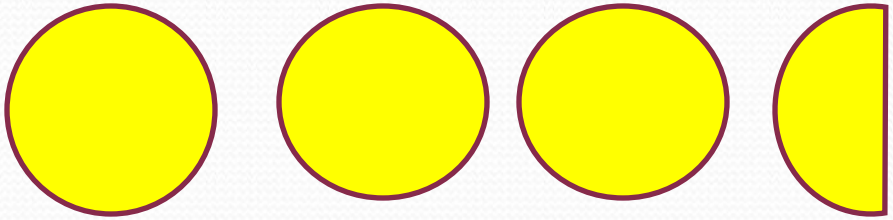

1,03

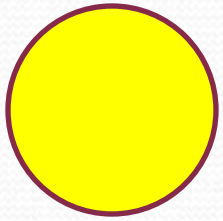

ЗАДАЧА 3

- **Даны числа:**

0,3; 7,7; 0,125

Поставьте между ними такие знаки, чтобы в результате выполнения указанных действий получилась 1.

(0,3 + 7,7) *0,125 = 1

ДОМАШНЕЕ ЗАДАНИЕ:

Составить задачу на тему здоровья на все действия с десятичными дробями с решением.

Рефлексия

- Мне понравился урок, я чувствовал себя уверенно на уроке
- Мне не понравился урок, я чувствовал себя не совсем уверенно на уроке

ВЕРНИСЬ И ПОДУМАЙ!

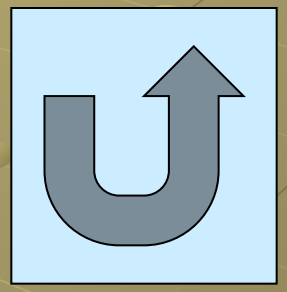