В математику тропинки одолеем без

2 класс

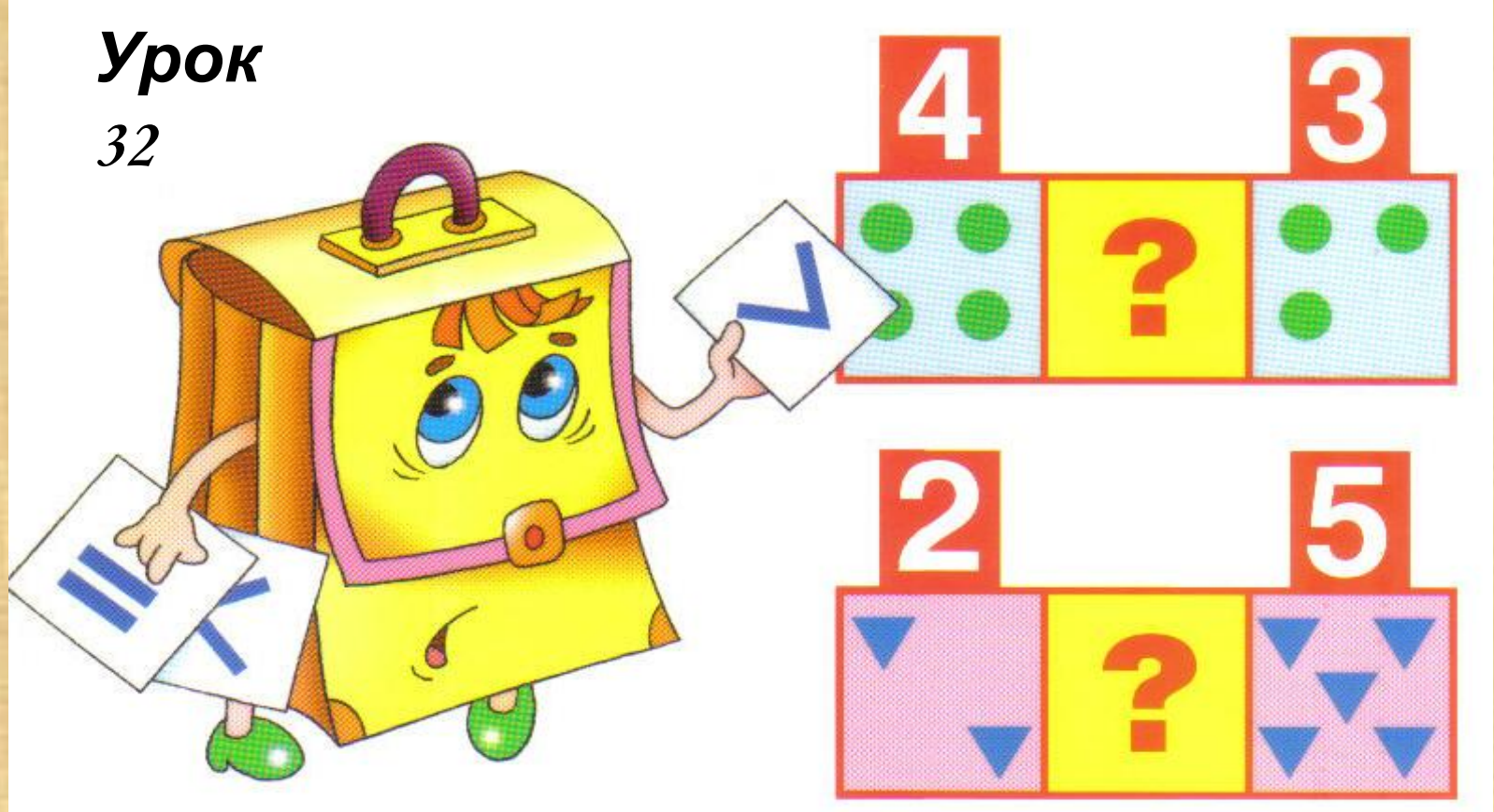

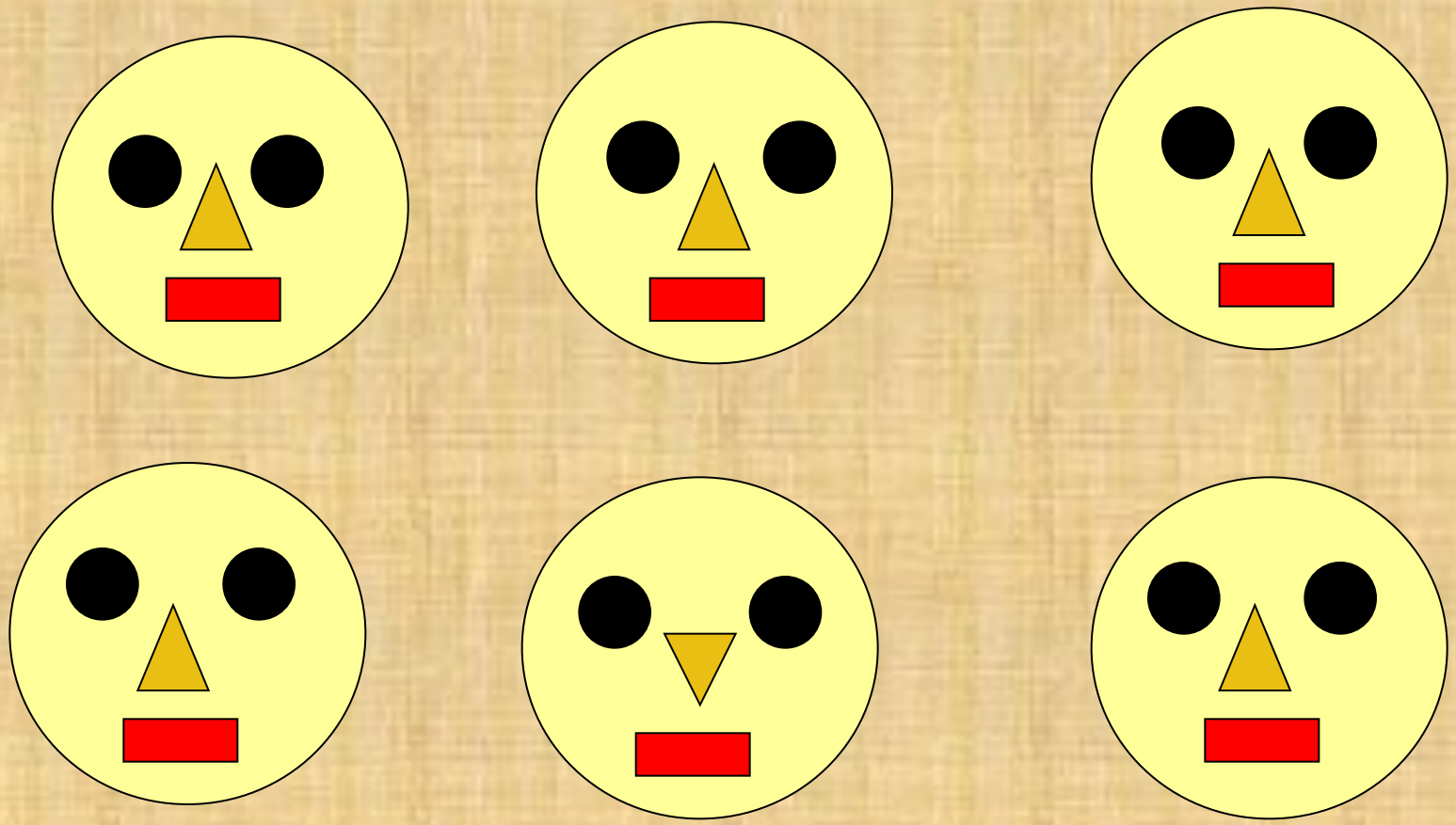

Из каких геометрических фигур состоят маски?

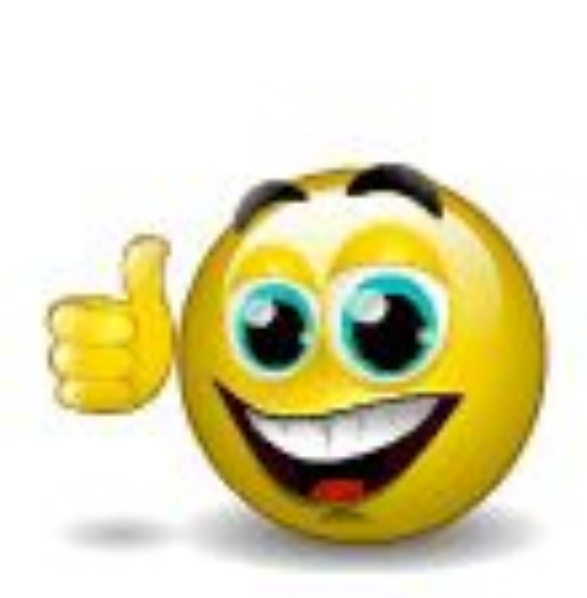

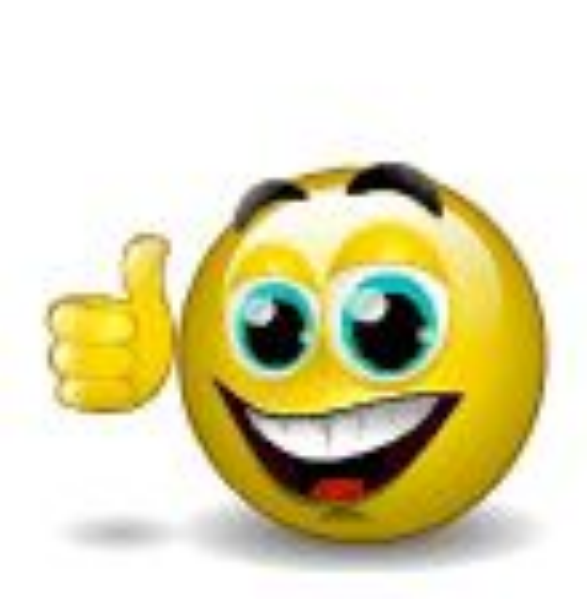

Какая из них лишняя?

10

20

40

50

70

90

100

Замени числа суммой разрядных слагаемых.

15 = 10 + 5

61 = 60 + 1

27 = 20 + 7

Игра «Я знаю…»

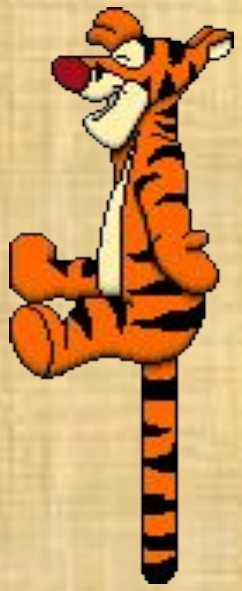

1 м = 10 дм

1 м = 100 см

1 дм = 10 см

1 см = 10 мм

1 ч = 60 мин

Составь и реши задачу

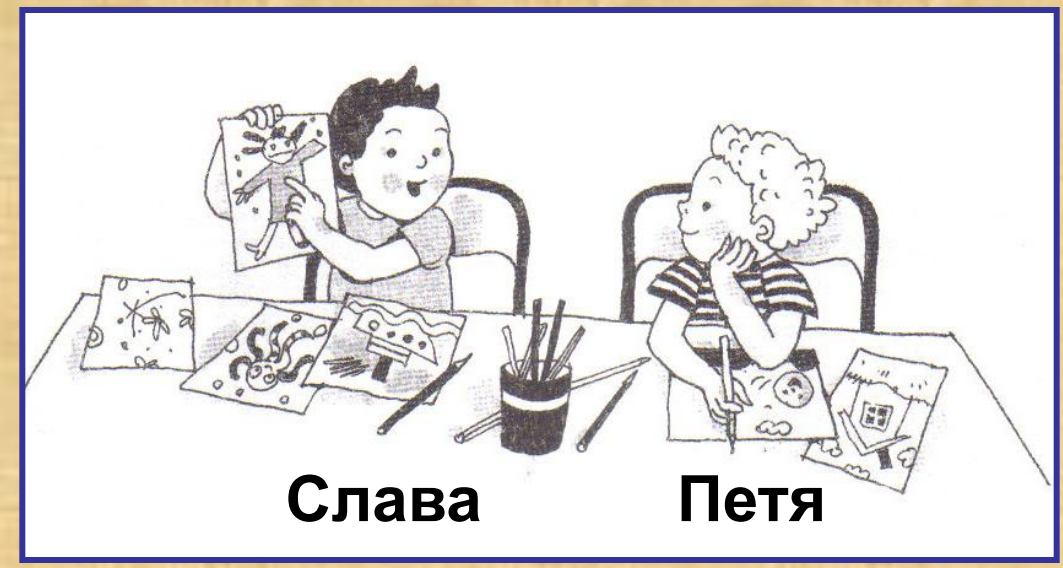

Всего карандашей – 16 карандашей.
У Славы – 7 карандашей.
У Пети - ?

Начертить треугольник:

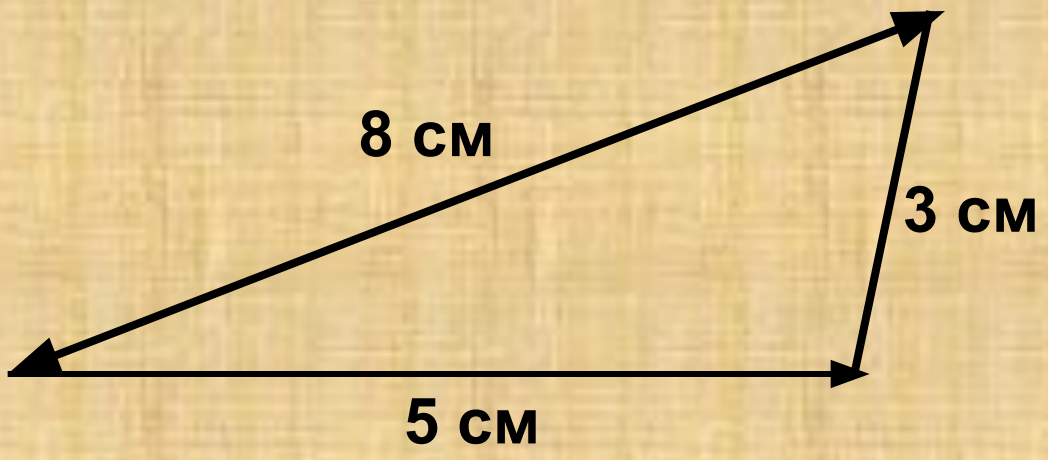

Найти сумму длин сторон треугольника.

Найти значение выражений:

43 – 3 =
50 – 10 =
60 – 30 =
3 + 50 =
6 + 10 =

80 - ? = 70
60 +? = 68
90 - ? = 89
64 - ? = 4
40 +? = 80

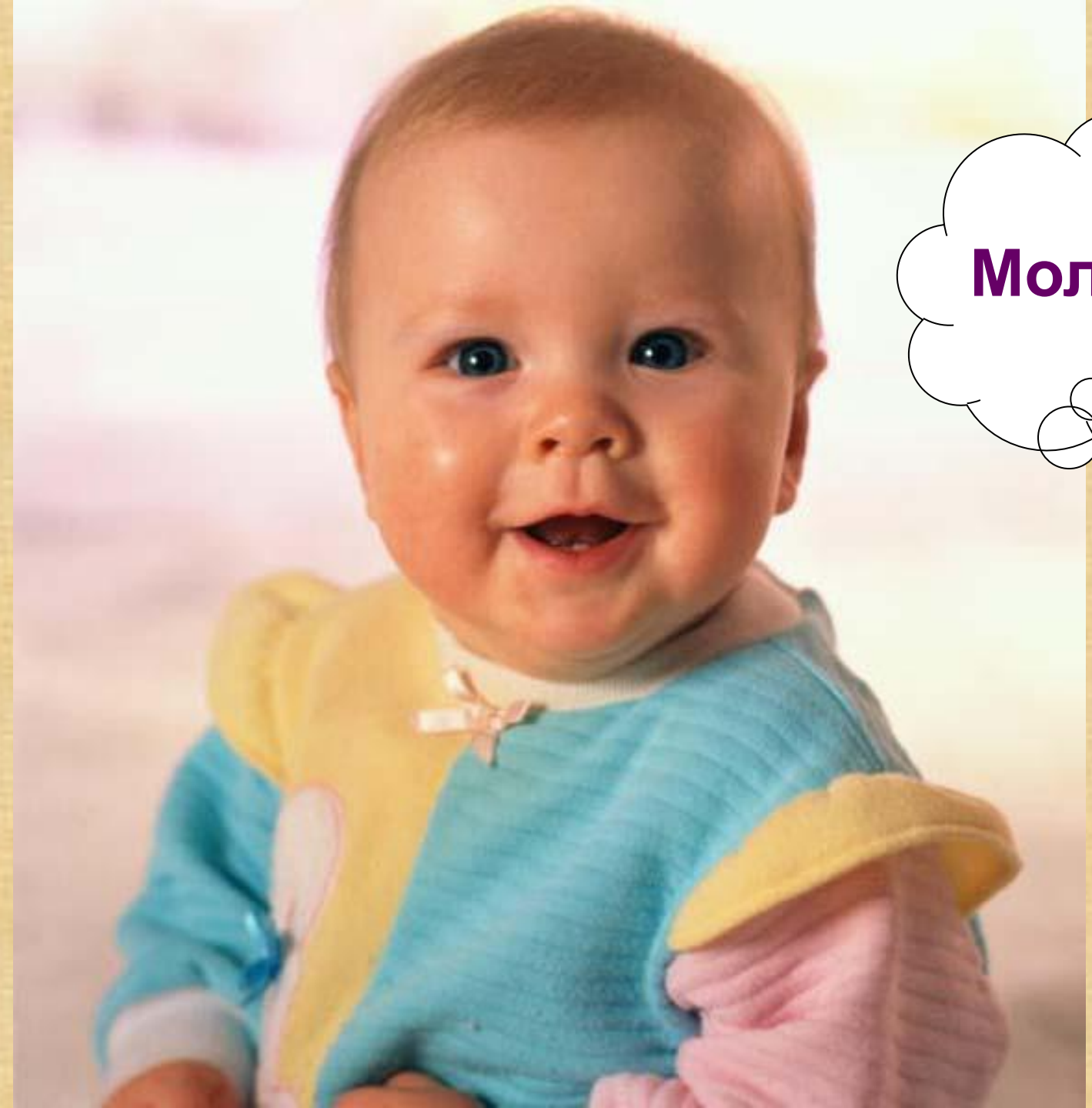

Молодцы!