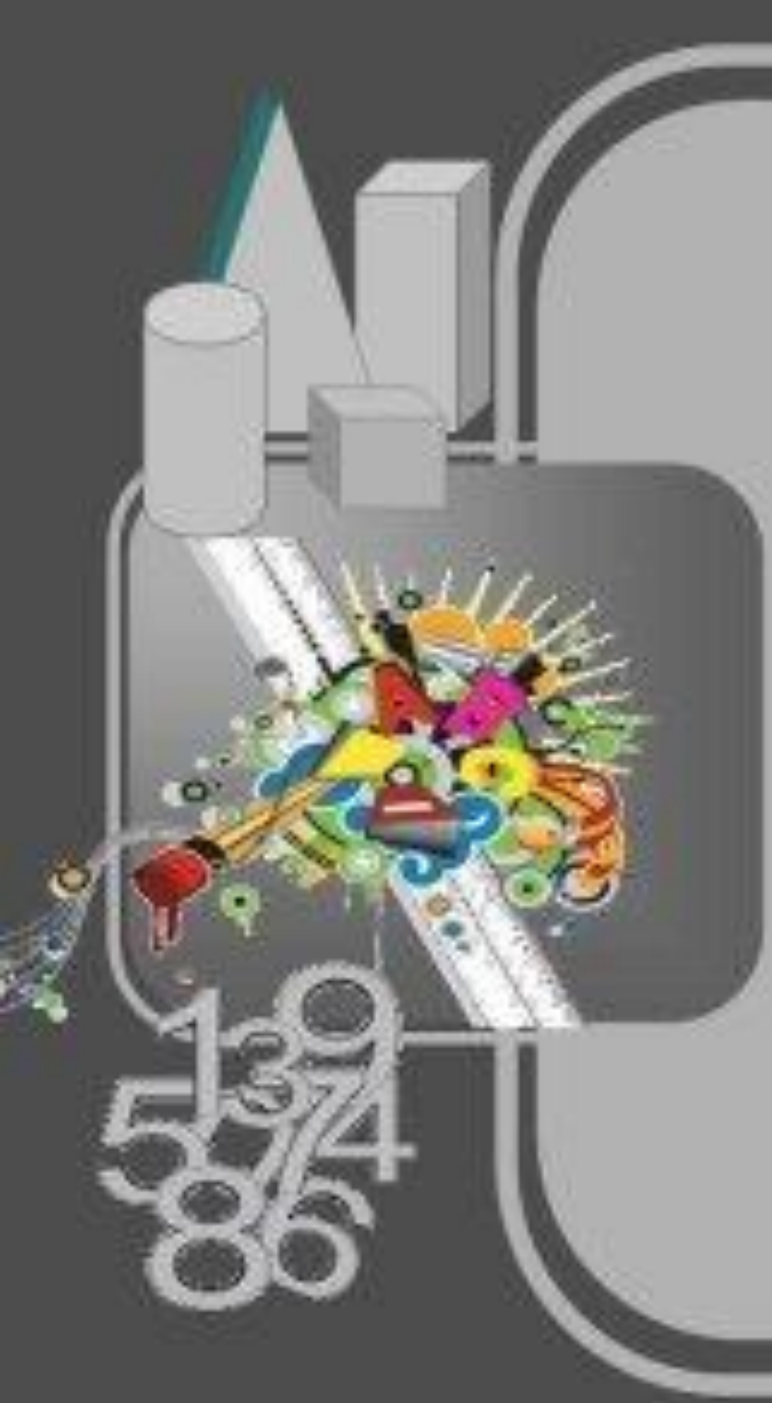

Задачи на нахождение площади и периметра

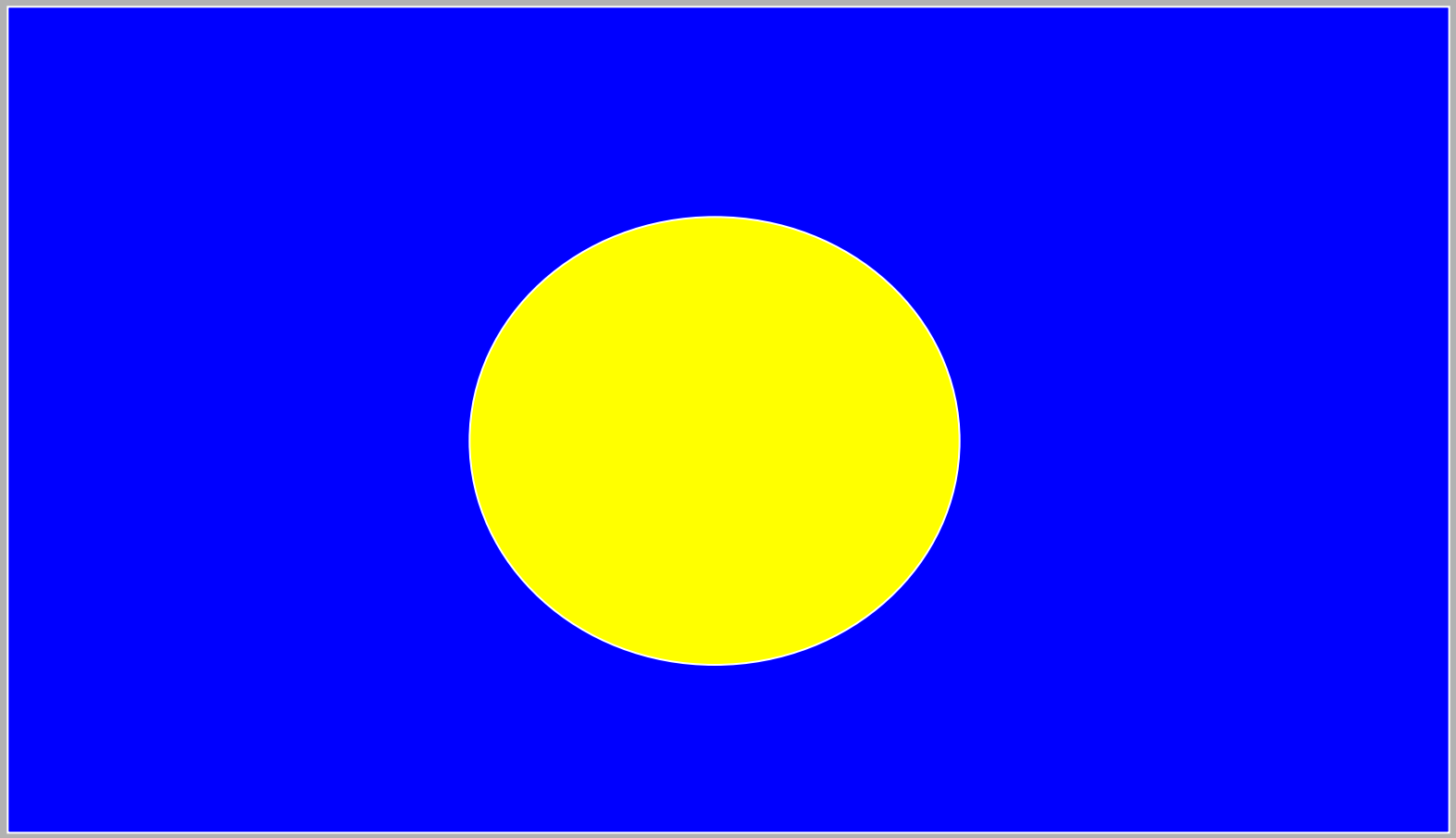

Длина прямоугольника 9 см, ширина - 6 см. Площадь вписанного в него круга 15 кв.см. Найди площадь синей фигуры.

Решение:

1) 9 x 6 = 54(кв.см)
2) 54 – 15 = 39(кв.см)

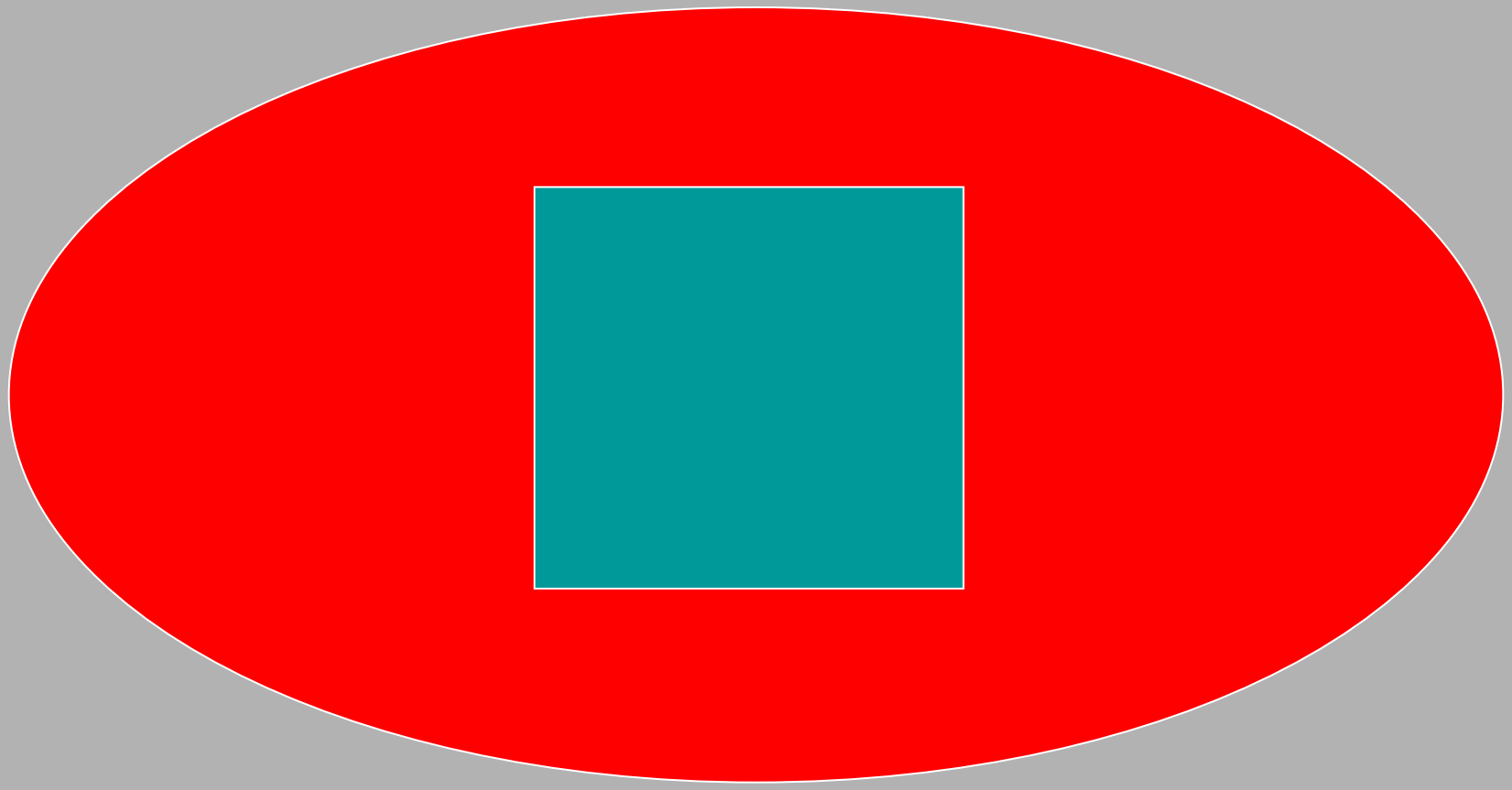

Площадь овала 52 кв.см. Сторона квадрата 4 см.Найди площадь красной фигуры.

Решение:

1) 4 х 4 = 16(кв.см)
2) 52 – 16 = 36(кв.см)

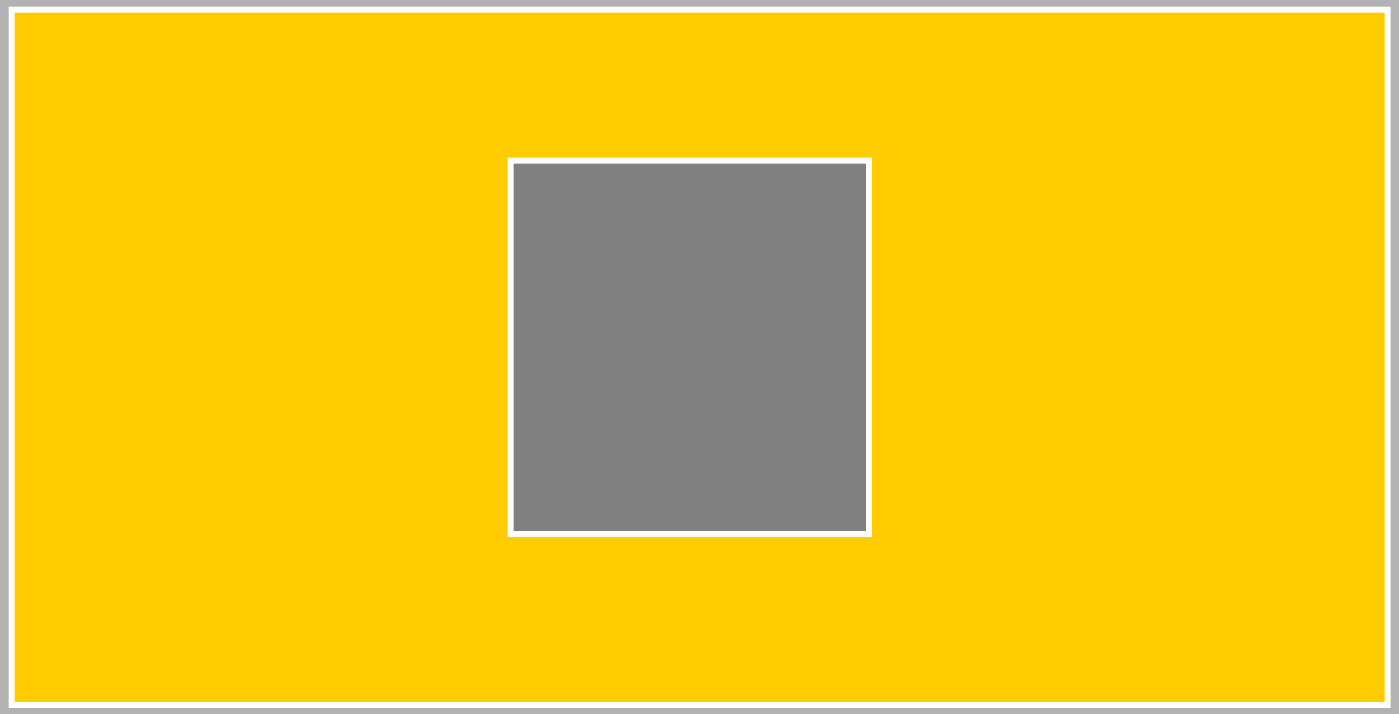

Длина прямоугольника 12 см, ширина 6 см. Сторона вписанного в него квадрата 3 см. Найди площадь жёлтой фигуры.

Решение:

1) 12 х 6 = 72(кв.см)
2) 3 х 3 = 9(кв.см)
3) 72 – 9 = 63(кв.см)

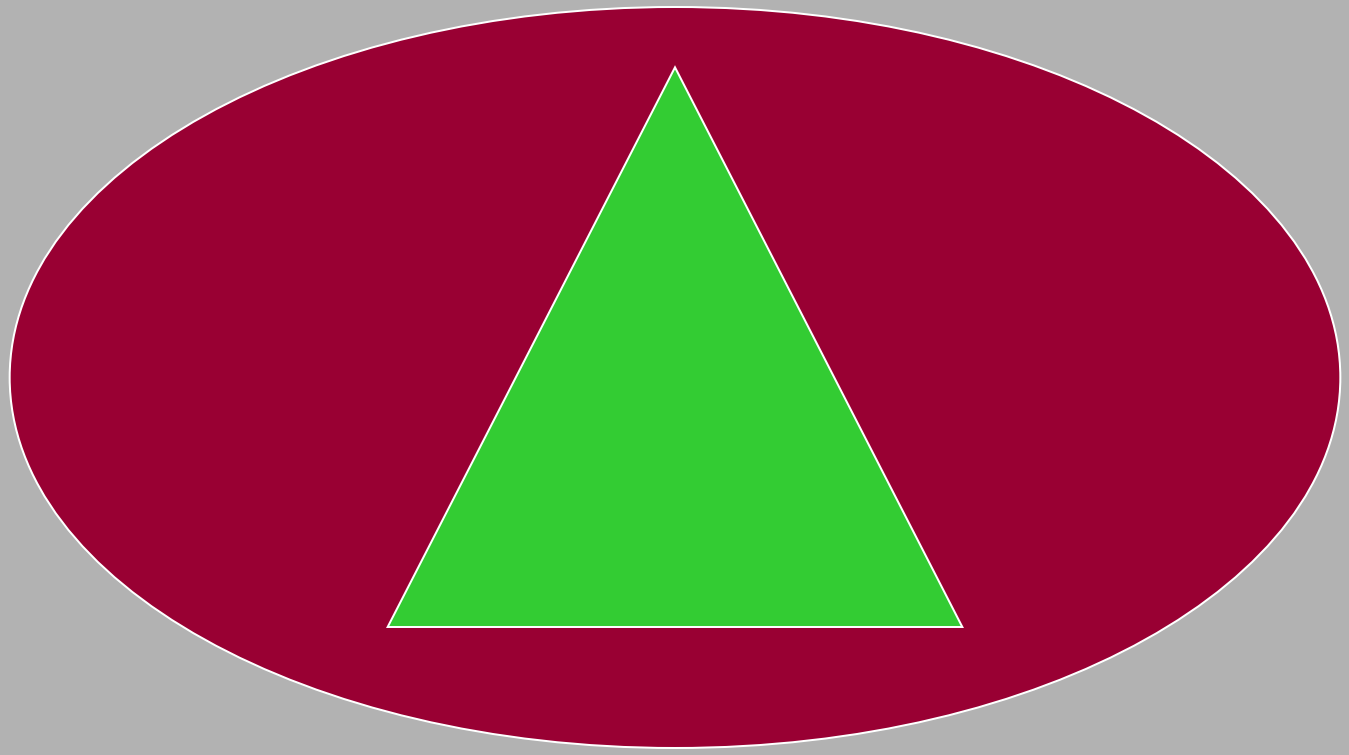

Площадь треугольника 7 кв.см, он в 4 раза меньше площади овала. Какова площадь овала?

Решение:

1) 7 x 4 = 28(кв.см)

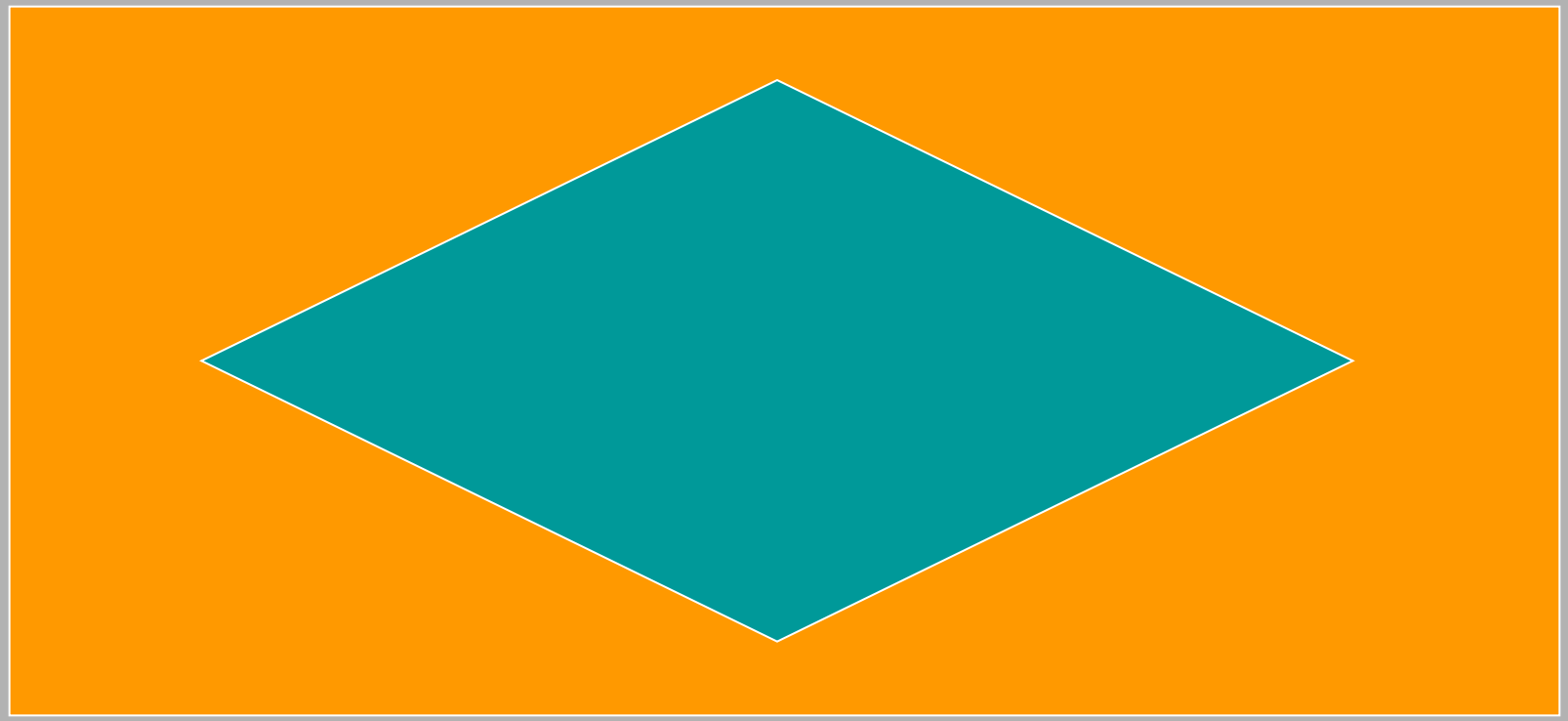

Площадь ромба 32 кв.см, он на 48 кв. см меньше площади прямоугольника. Какова площадь прямоугольника?

Решение:

1) 32 + 48 = 80(кв.см)

Найди площадь заштрихованной фигуры.

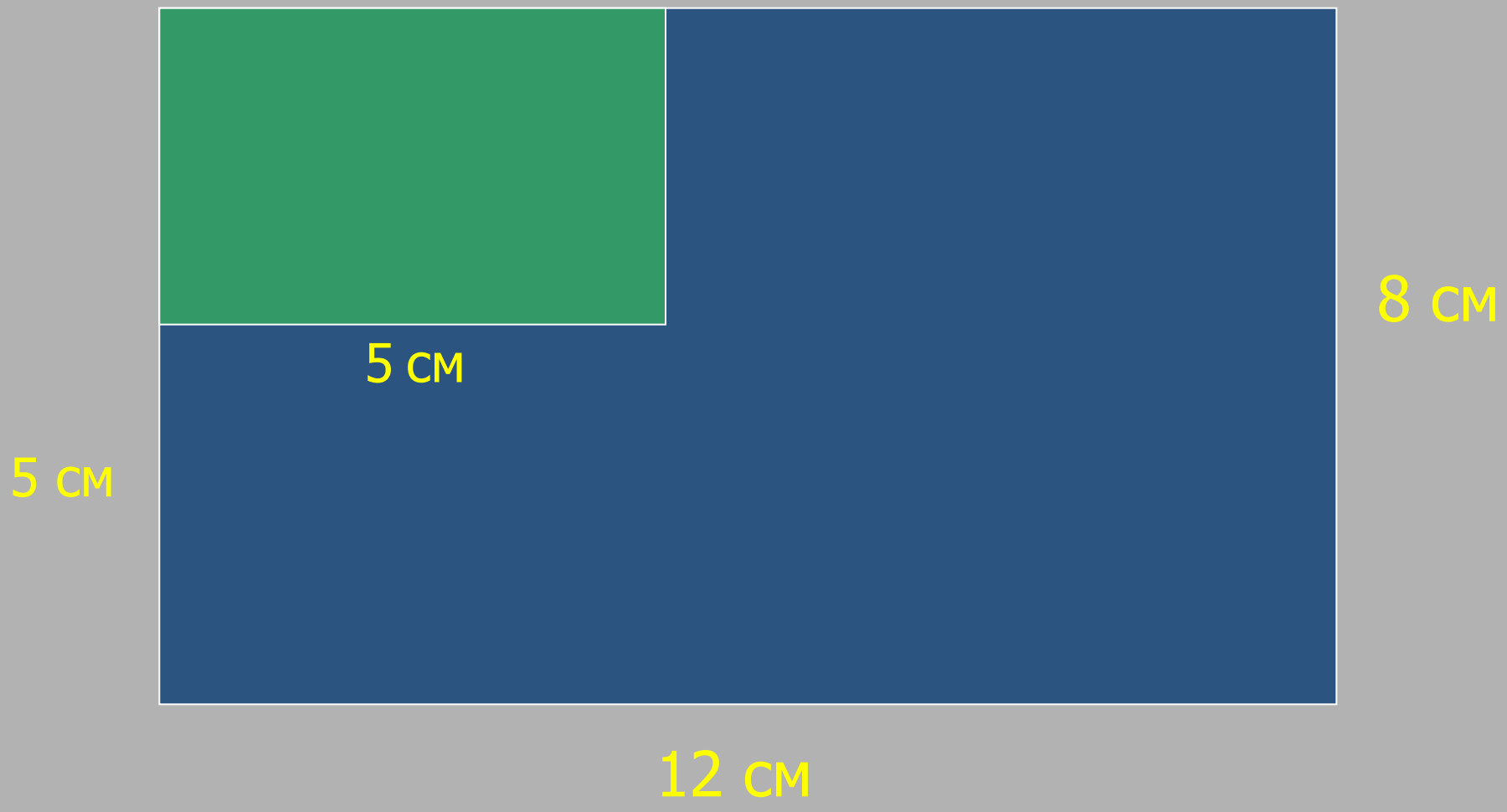

Решение:

1) 12 х 8 = 96(кв.см)
2) 8 – 5 = 3(см)
3) 5 х 3 = 15(кв.см)
4) 96 – 15 = 81(кв.см)

Найди площадь заштрихованной фигуры.

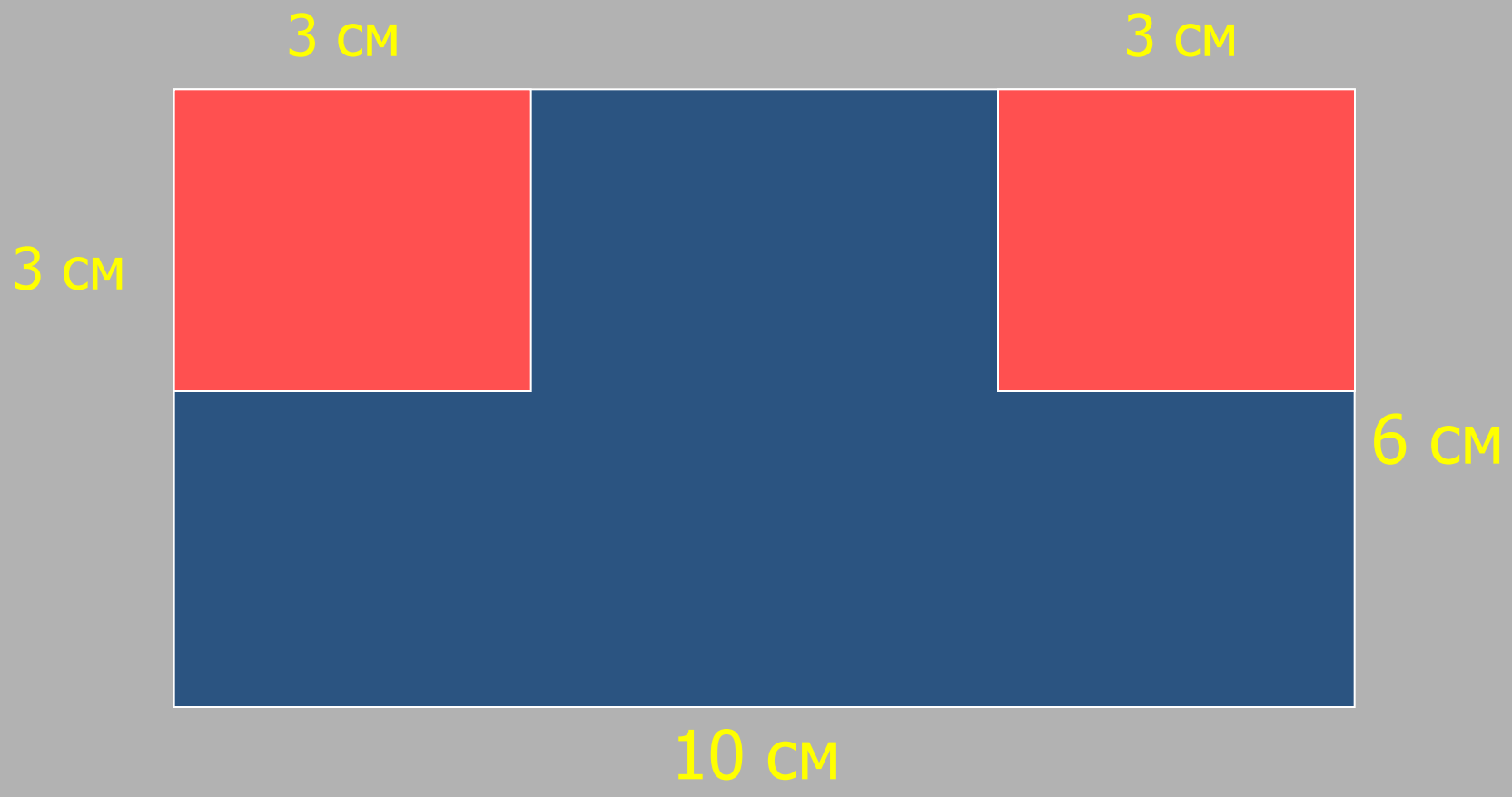

Решение:

1) 10 х 6 = 60(кв.см)
2) 3 х 3 = 9(кв.см)
3) 9 х 2 = 18(кв.см)
4) 60 – 18 = 42(кв.см)

Найди площадь заштрихованной фигуры.

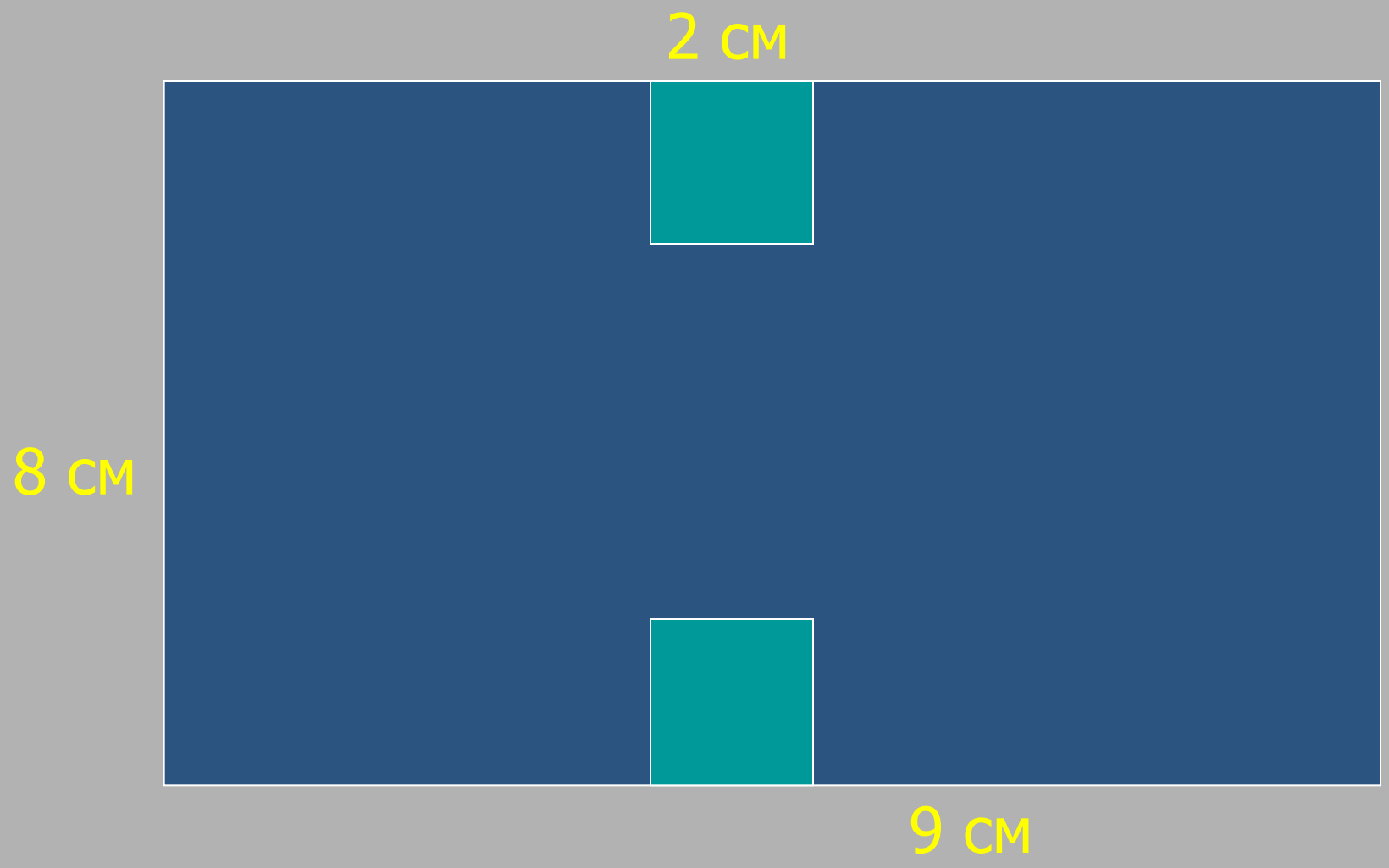

Решение:

1) 9 x 8 = 72(кв.см)
2) 2 x 2 = 4(кв.см)
3) 4 x 2 = 8(кв.см)
4) 72 – 8 = 64(кв.см)

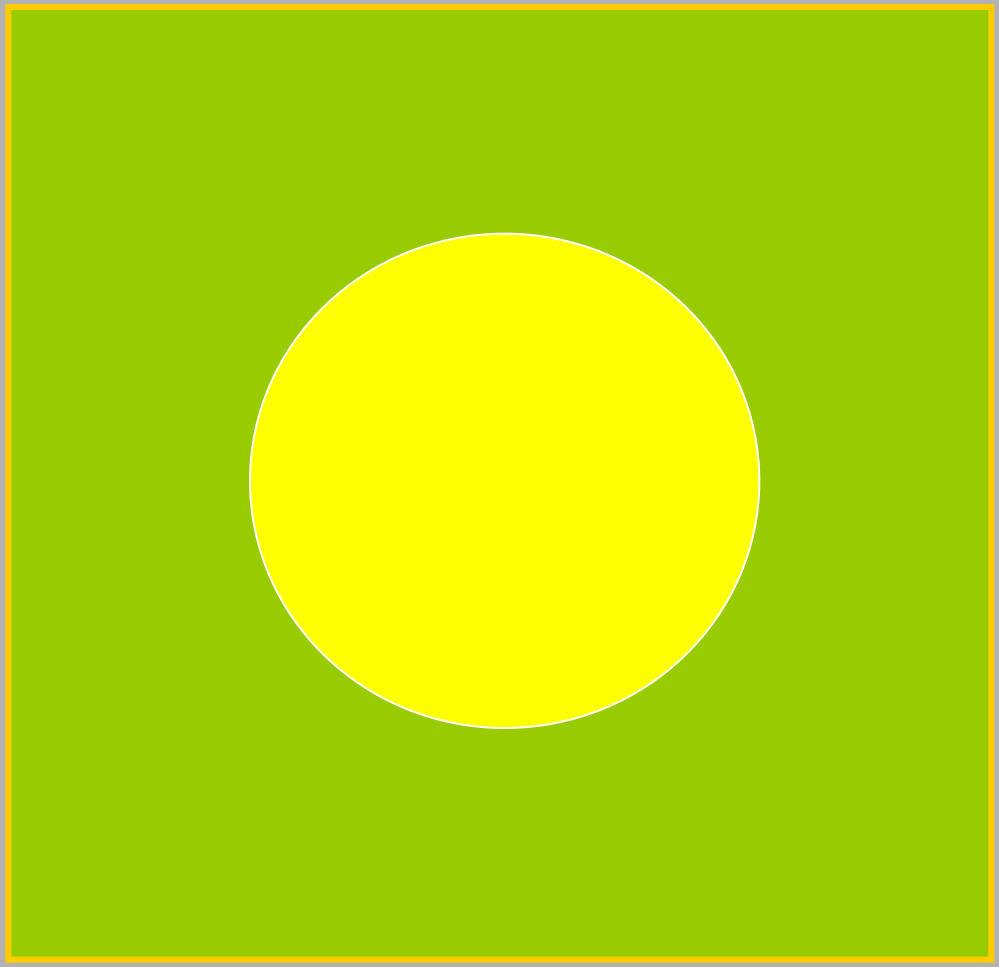

Из квадрата со стороной 9 см вырезали круг площадью 29 см^2. Какова площадь оставшейся фигуры?

Решение:

1) $9 \times 9 = 81$(см^2)

2) $81 - 29 = 52$(см^2)

Определи площадь фигуры:

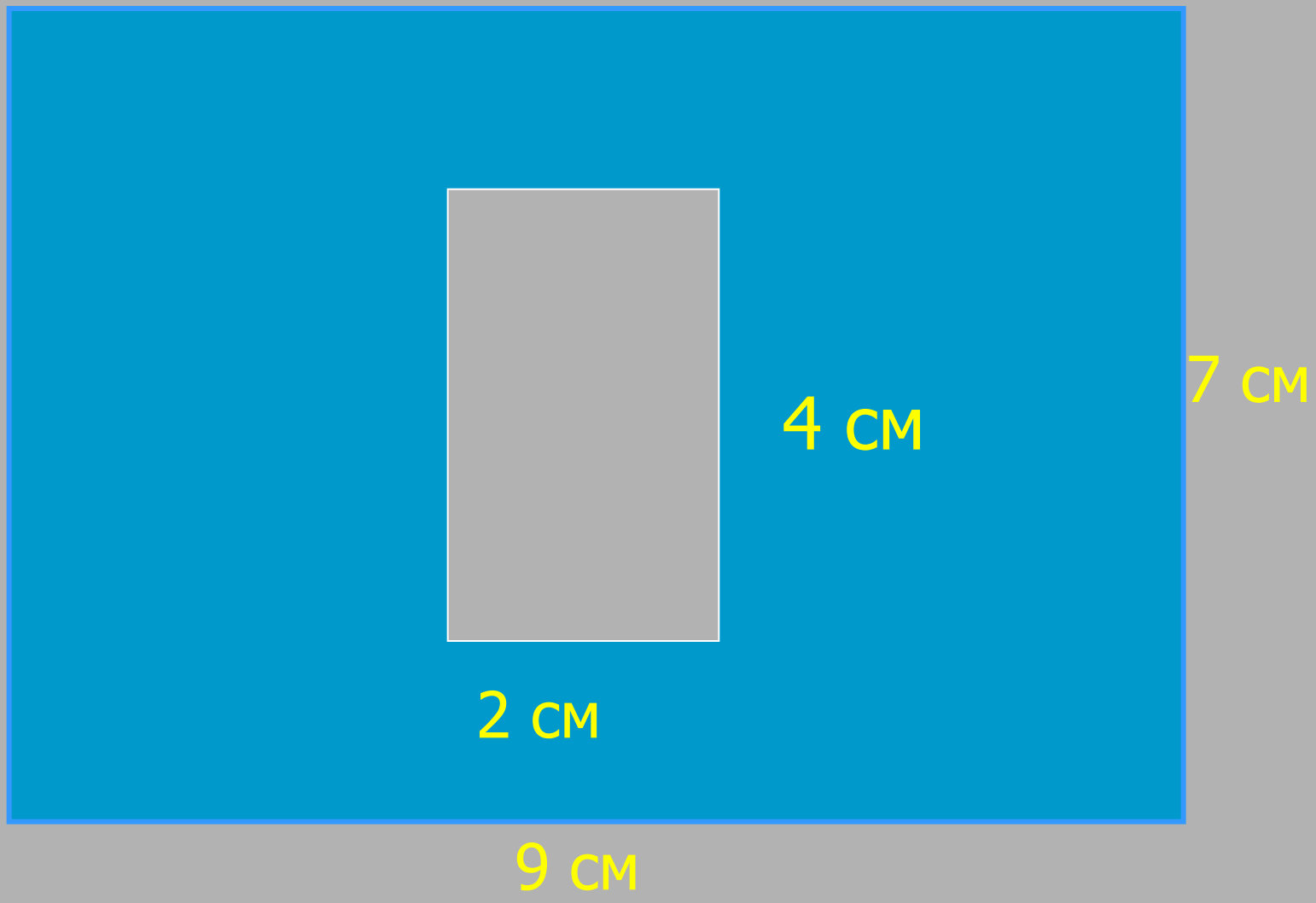

Решение:

1) 9 х 7 = 63(кв.см)
2) 2 х 4 = 8(кв.см)
3) 63 – 8 = 55(кв.см)

Определи площадь фигуры:

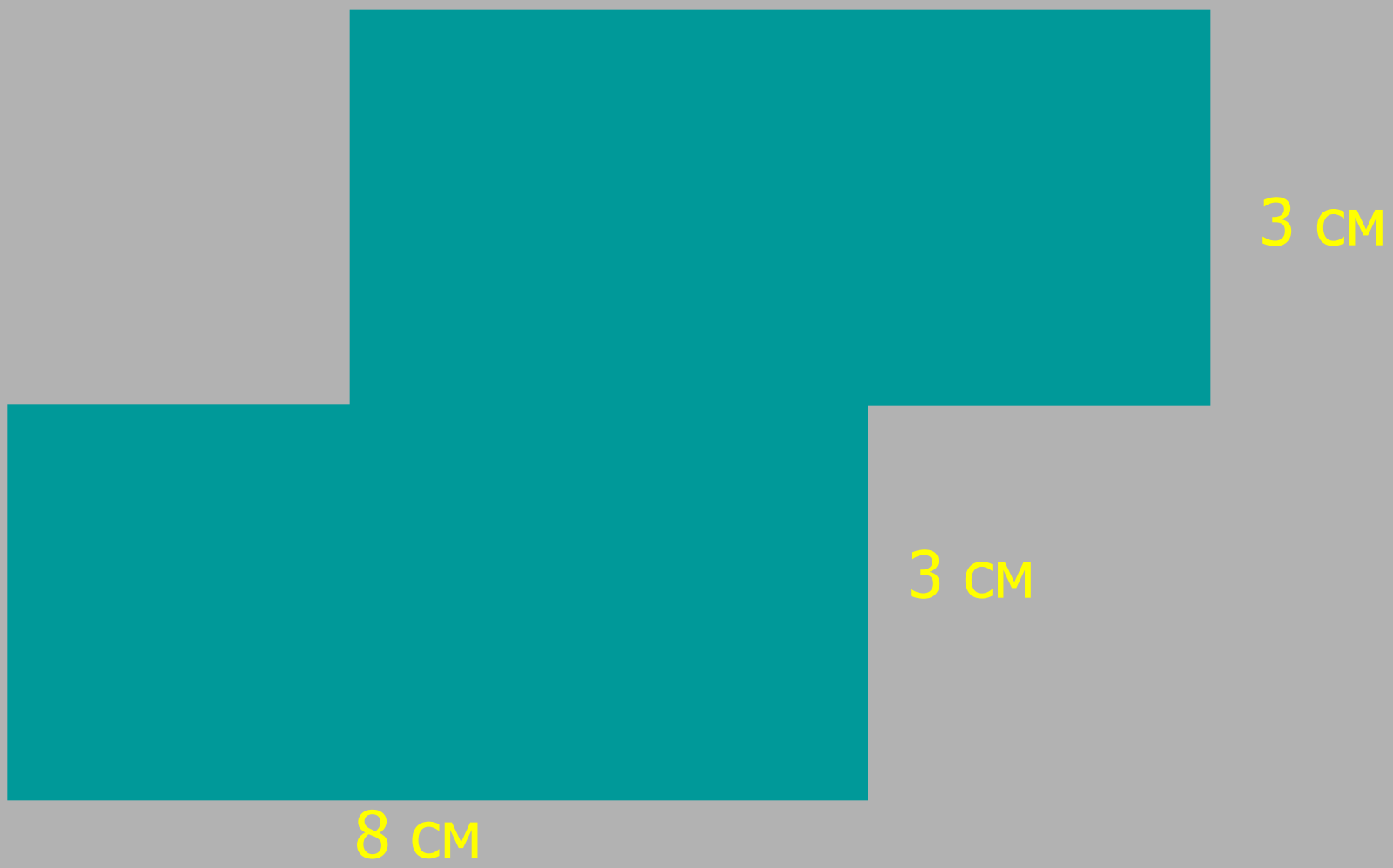

Решение:

1. 8 x 3 = 24(кв.см)
2. 24 x 2 = 48(кв.см)

Найди площадь треугольника BCD:

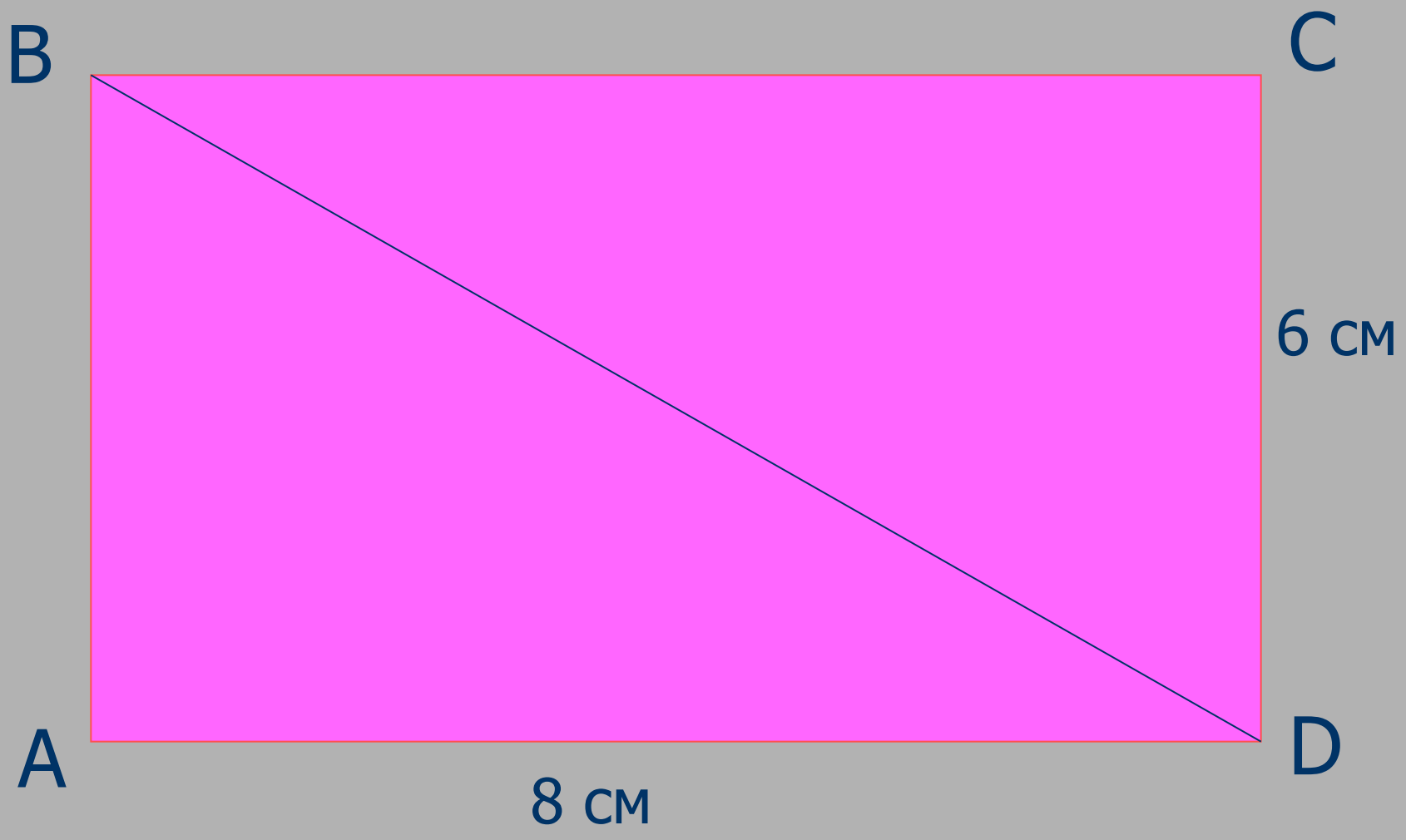

Решение:

1. 6 х 8 = 48(кв.см)
2. 48 : 2 = 24(кв.см)

Вычисли периметр прямоугольника:

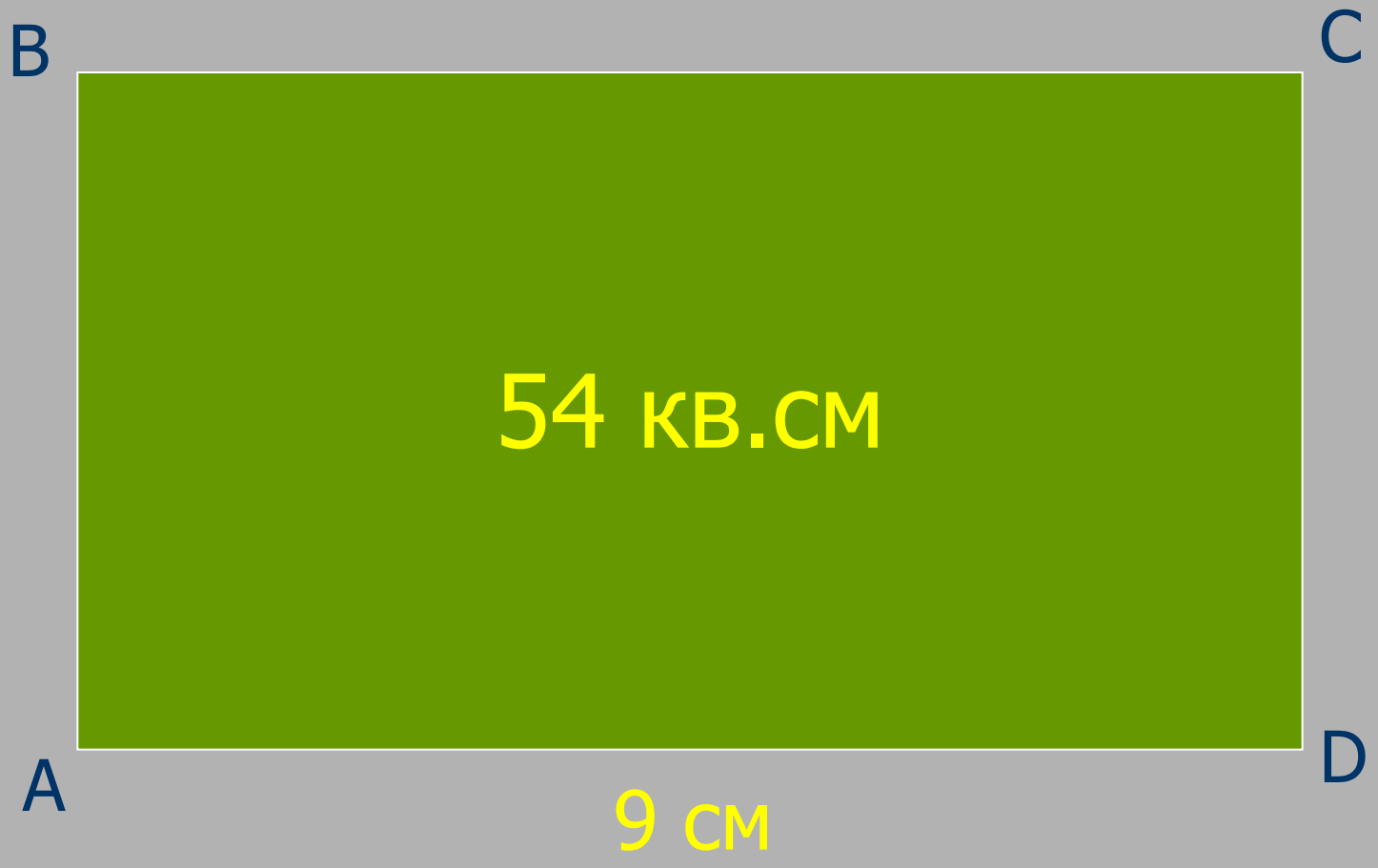

Решение:

1. 54 : 9 = 6(см)
2. 9 x 2 + 6 x 2 = 30(см),
   или (9 + 6) x 2 = 30(см)

Лысова Вера Фёдоровна,
учитель начальных классов
МОУ «Средняя школа № 35»
г.о. Саранск