МОУ «Устино-Копьёвская СОШ»

Тема: «Функции и предупреждающие знаки дорожного движения»

11 класс

Романова Е.А.,
учитель математики

Чтобы путь стал безопасным
И учёба не напрасной,
Знать вам надо без сомнения
Математику и правила движения

Цель урока:

- формирование знаний и умений для построение графиков тригонометрических, показательных и логарифмических функций;
- использование некоторых знаков дорожного движения.

Виды дорожных знаков:

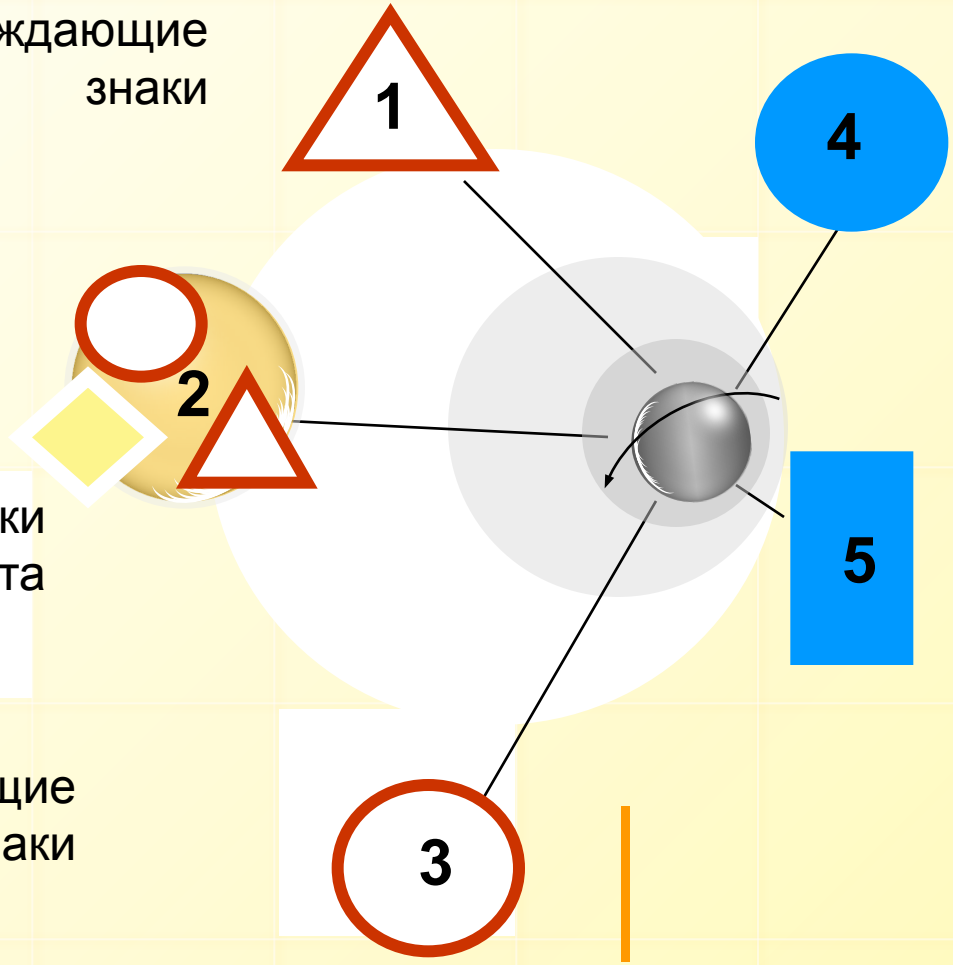

Предупреждающие знаки

Предписывающие знаки

Знаки приоритета

Знаки особых предписаний

Запрещающие знаки

История ПДД:

Попытки ввести правила движения по улицам и дорогам делались еще тогда, когда там беспредельно господствовали конные экипажи.

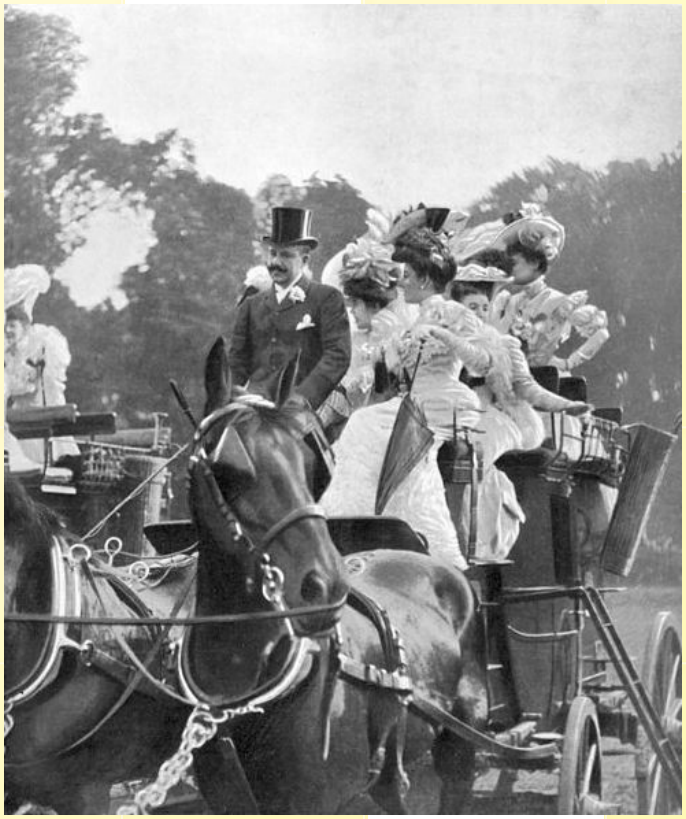

В 1683 году издан в России именной указ.

История дорожных знаков:

Люди давно стали заботиться о развитии дорог. Для того, чтобы путешественники не сбились с пути, дорогу помечали. Так, в Древнем Риме вдоль дорог через определенное расстояние устанавливали каменные столбы – указатели.

Постройте график функции:

№1.

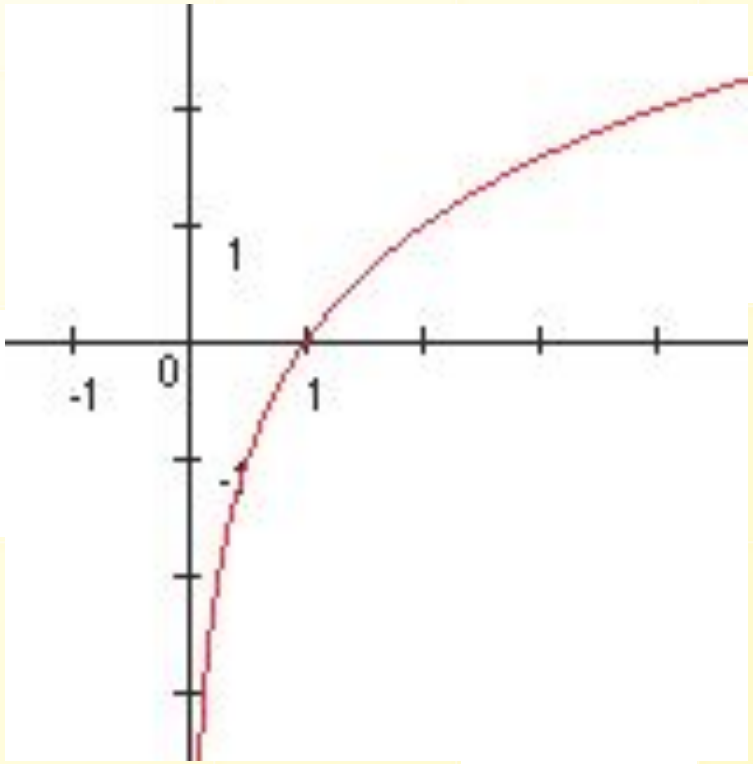

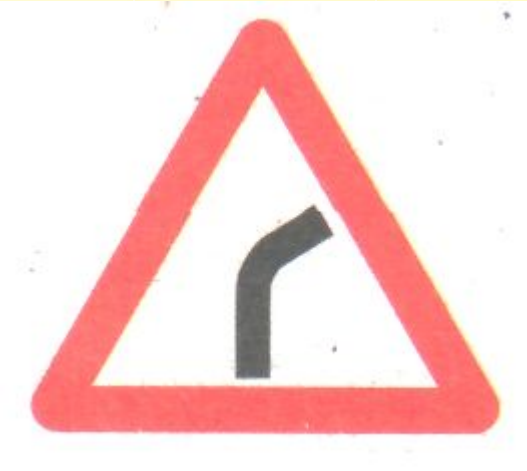

$y = \log_2 x$, [1/2;4];

опасный поворот

Постройте график функции:

№2

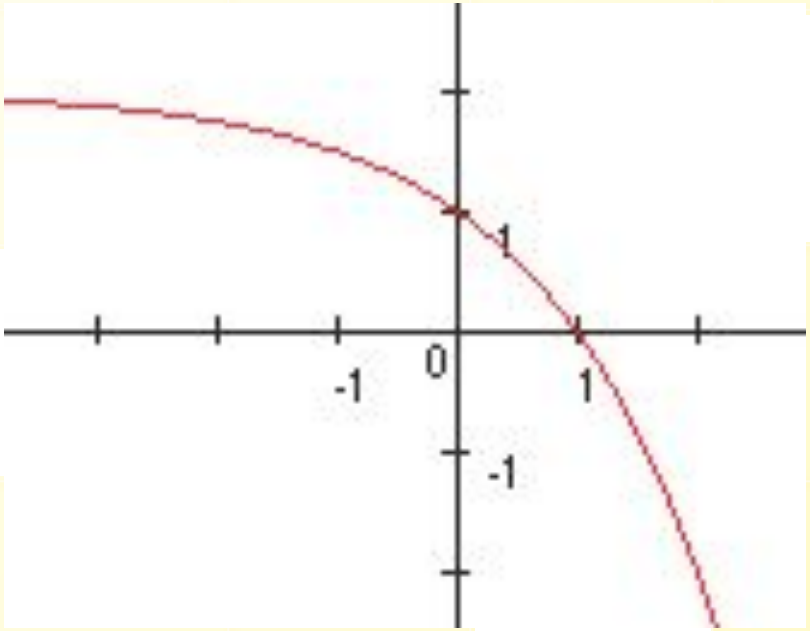

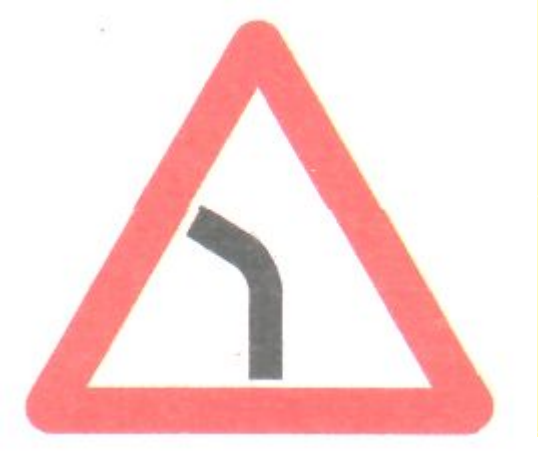

$y=-2^x+2$, $[-2;2]$

опасный поворот

Постройте график функции:

№3.

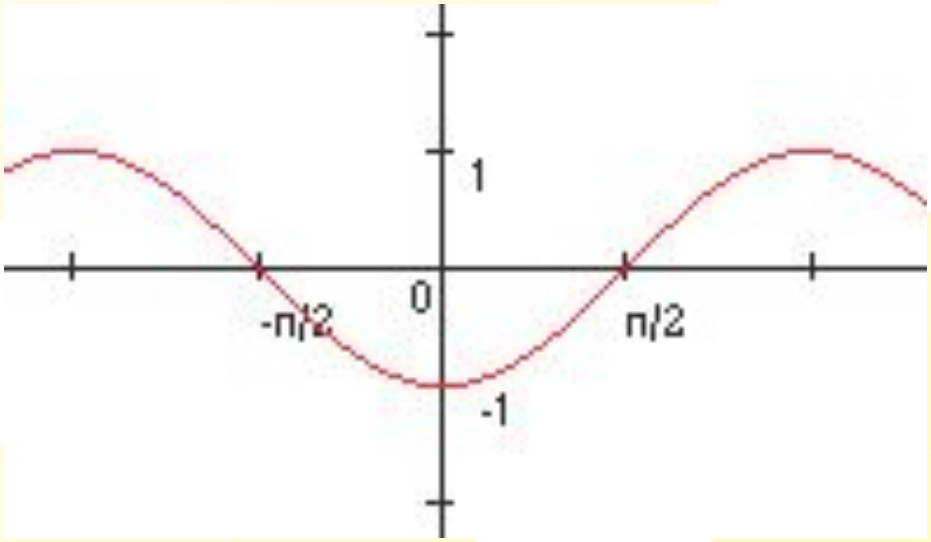

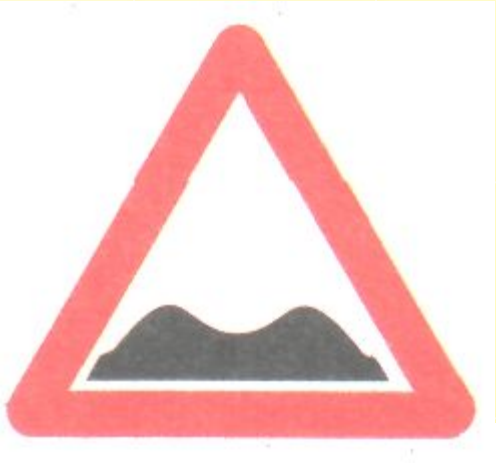

а) $y=-\cos x$, $[-\pi/2;\pi/2]$

неровная дорога

Постройте график функции:

б)

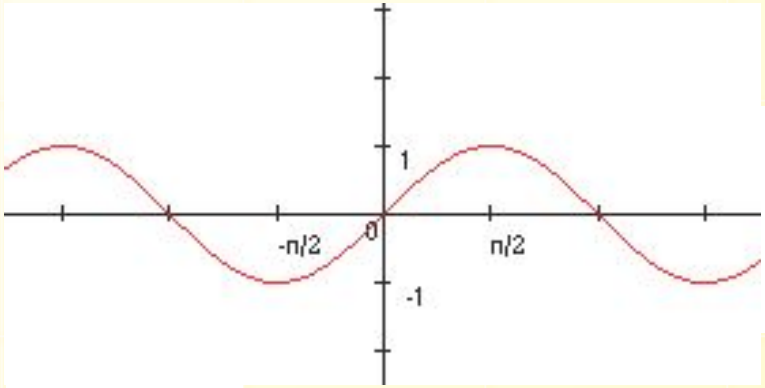

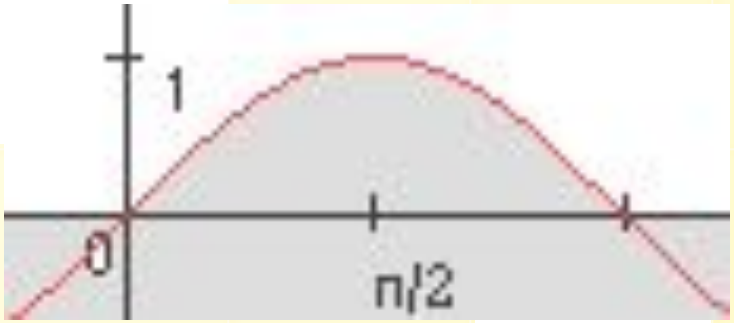

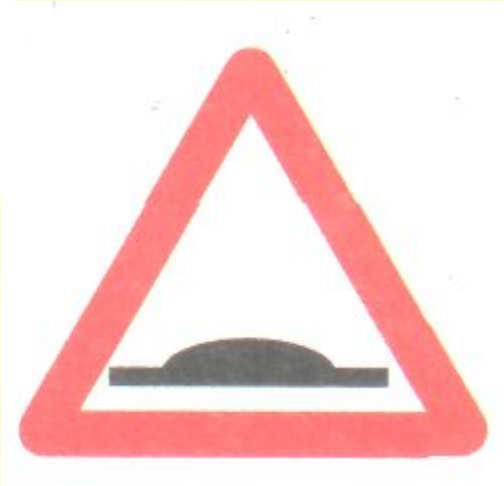

$y=\sin x$, $[0;\pi/2]$

искусственная неровность

Домашнее задание:

№ 42.14;

№ 42.17;

№ 43.1

Самостоятельная работа:

1 вариант: **2 вариант:**

№1. Определите график функции:

а)

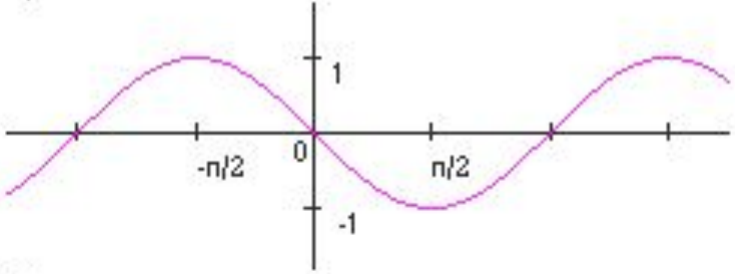

а)

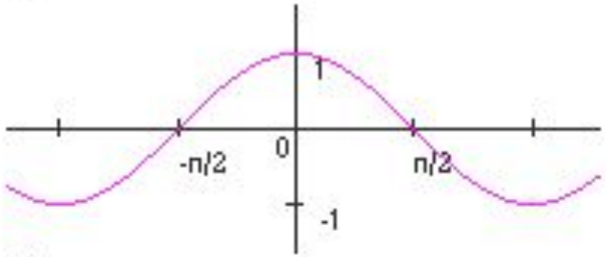

б)

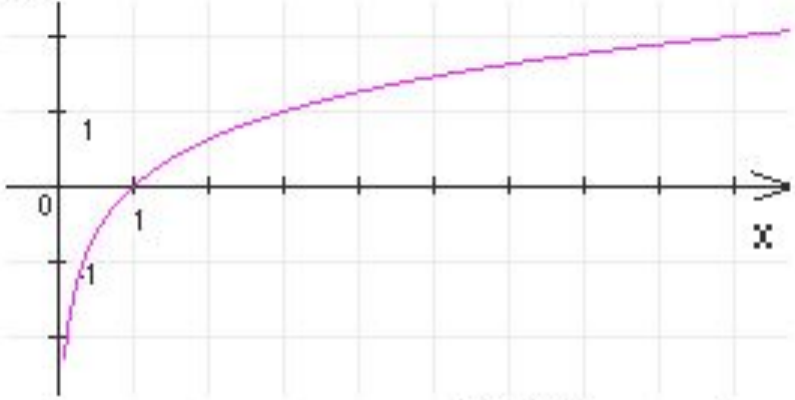

б)

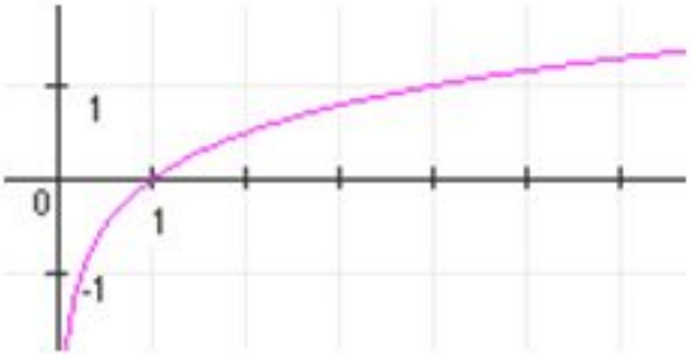

№2. Постройте график функции:

$y=5^x+1$ $y=7^x-2$

Ответы:

1 вариант:

№1. Определите график функции:

а) $y = -\sin x$,

б) $y = \log_3 x$;

№2.

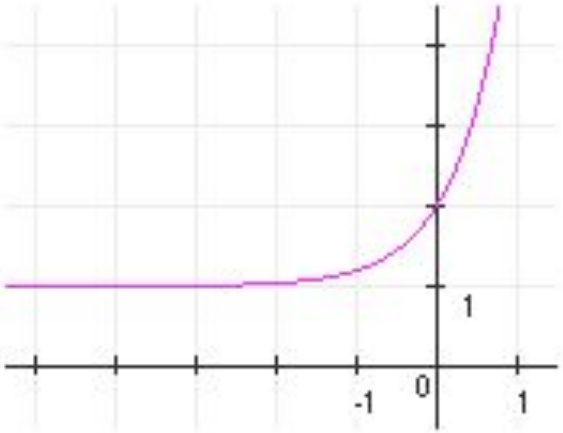

Постройте график функции:

2 вариант:

а) $y = \cos x$,

б) $y = \log_4 x$;

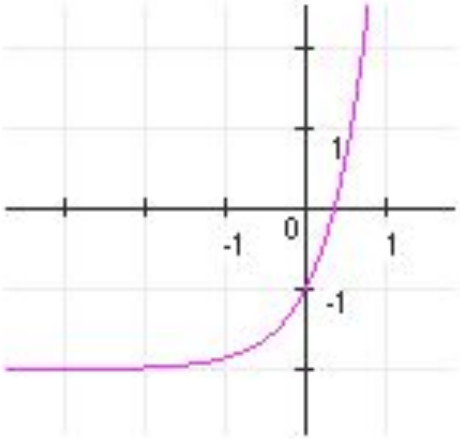

Ваше впечатление от урока:

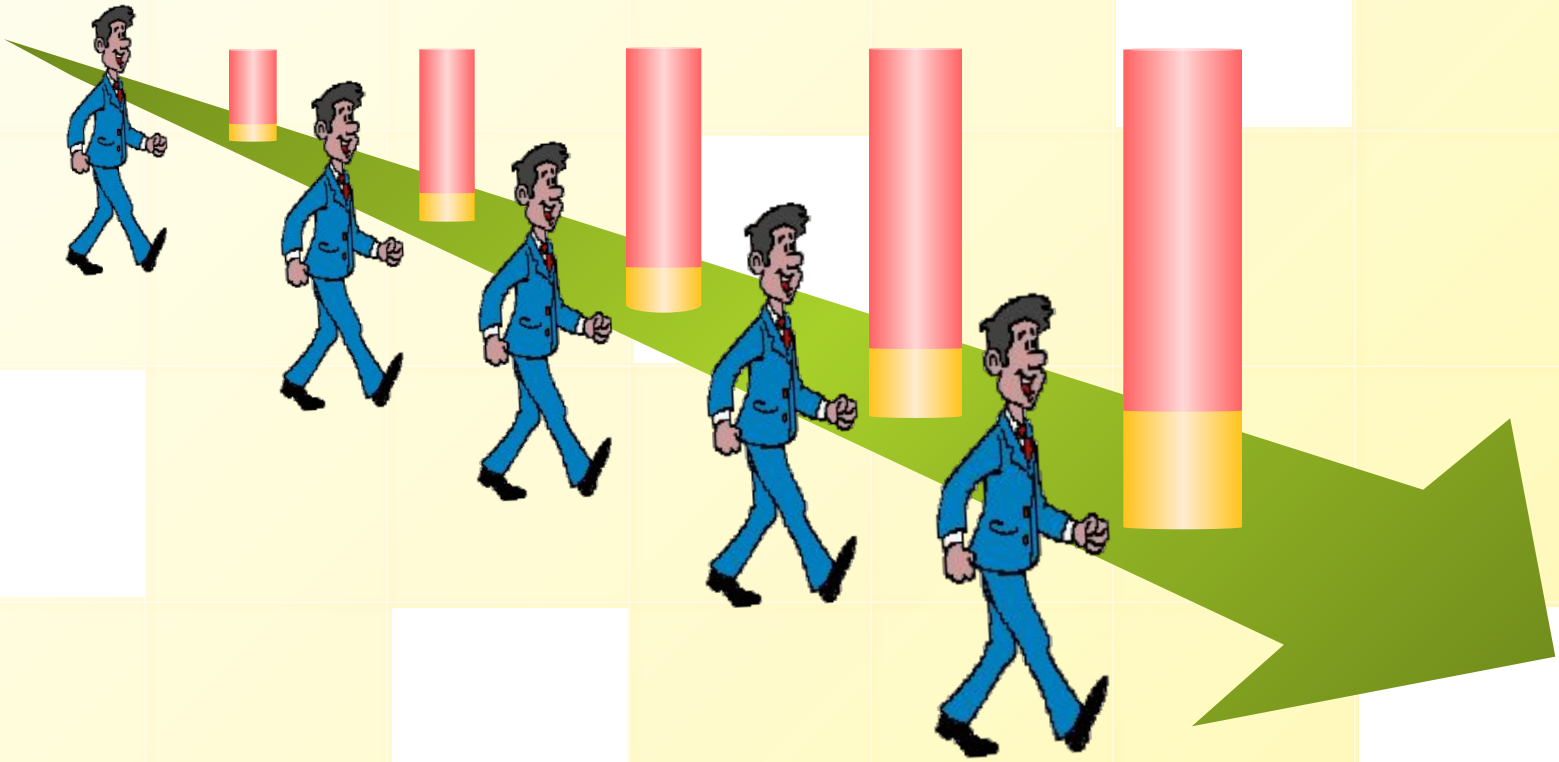

Спасибо за внимание!