Различные способы решения задач на многогранники в рамках подготовки учащихся к ЕГЭ по математике

[illegible] высшей категории
[illegible]

Основные задачи на многогранники:

- расстояние между двумя точками;
- расстояние от точки до прямой;
- расстояние от точки до плоскости;
- расстояние от прямой, параллельной данной плоскости, до этой плоскости;
- расстояние между скрещивающимися прямыми;
- угол между пересекающимися прямыми;
- угол между скрещивающимися прямыми;
- угол между прямой и плоскостью;
- угол между двумя плоскостями.

Основные методы решения:

- поэтапно-вычислительный метод;
- координатный метод;
- координатно – векторный метод;
- метод объемов;
- метод ключевых задач;
- векторный метод.

Вычисление расстояния от точки до плоскости

Способы решения задачи:

- поэтапно-вычислительный способ;
- метод объемов;
- координатный метод.

Основные понятия и определения

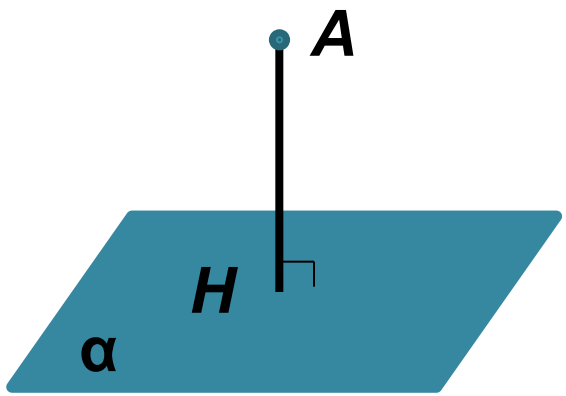

Расстояние от точки до плоскости, не содержащей эту точку, есть длина отрезка перпендикуляра, опущенного из этой точки на плоскость.

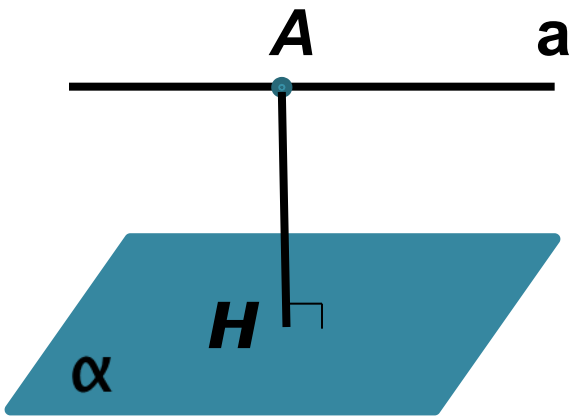

Расстояние между прямой и параллельной ей плоскостью равно расстоянию от любой точки этой прямой до плоскости.

Задача № 1.

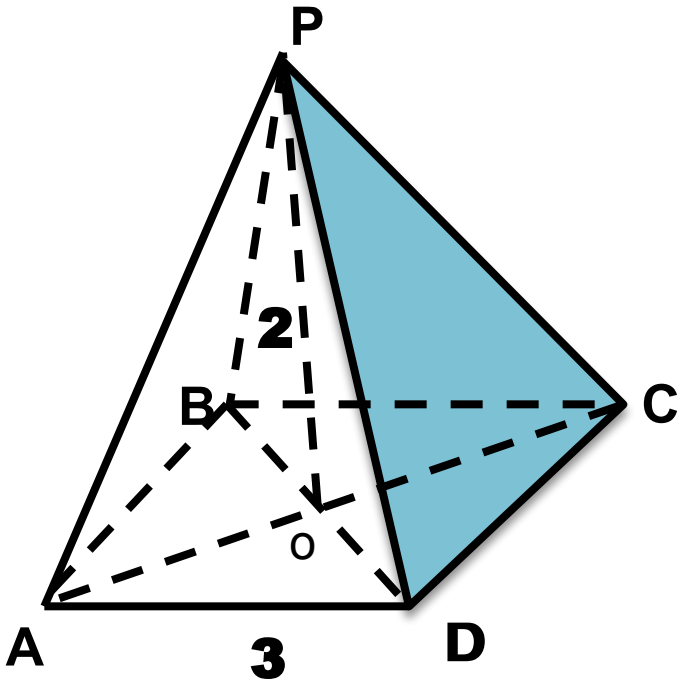

Вычисление расстояния от точки до плоскости

№ 1. В правильной четырехугольной пирамиде ABCDP с вершиной P сторона основания равна 3, а высота 2. Найдите расстояние от вершины A до плоскости PCD.

Поэтапно - вычислительный метод:

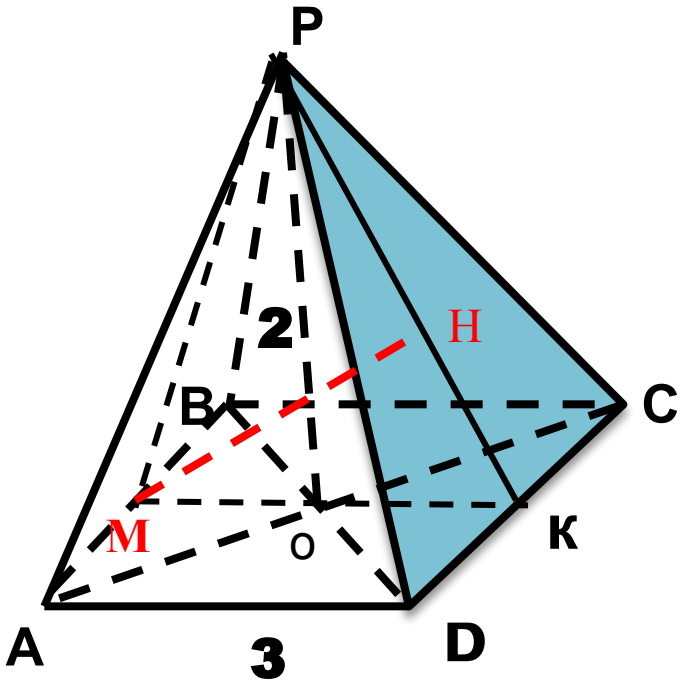

AB || DC, AB || (PCD),

p (A, (PCD)) =

p (AB, (PCD)) =

p (M,(PCD)) = MH

(MH - высота Δ MKP)

Преимущества метода

- наглядность и очевидность
- простота вычислений

Недостатки метода

- требует развитого пространственного мышления и уверенного владения теоретическим материалом

Метод объемов:

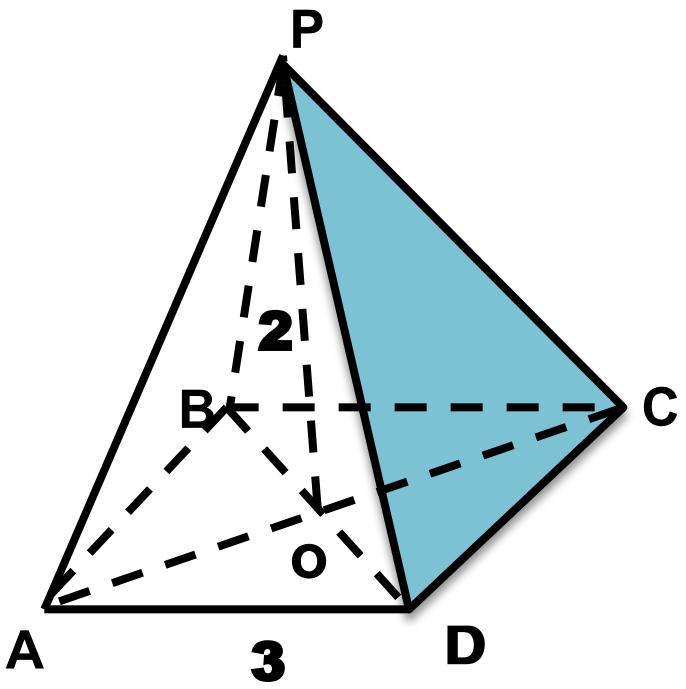

Метод объемов:

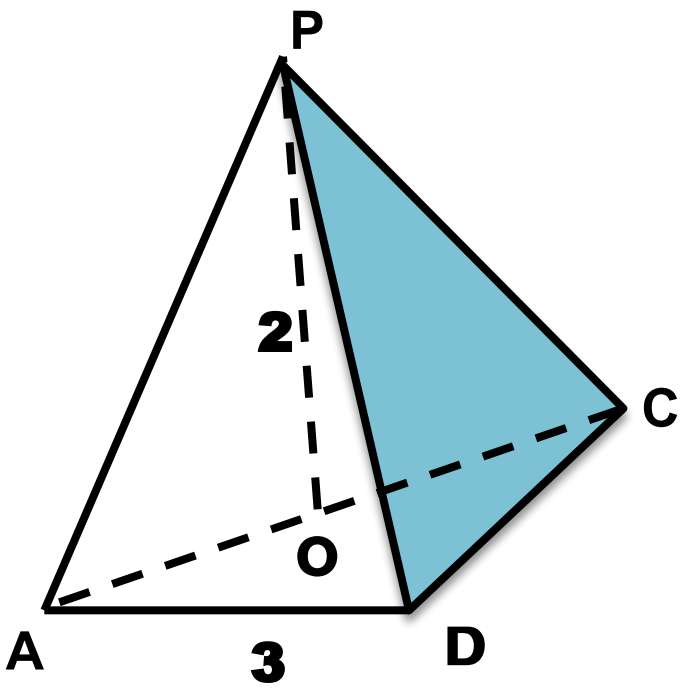

Пусть AH – искомое расстояние от A до (PCD).
Рассмотрим пирамиду ADCP,
AH – ее высота.

$V = \frac{1}{3} S_{ADC} * PO,$

$V = \frac{1}{3} S_{PDC} * AH,$

$S_{ADC} * PO = S_{PDC} * AH,$

$$AH = \frac{S_{ADC} * PO}{S_{PDC}}.$$

Преимущества метода

- наглядность и очевидность
- простота вычислений

Недостатки метода

- требует развитого пространственного мышления (умение мысленно вычленять нужный объект)
- ограниченность применения

Координатный метод:

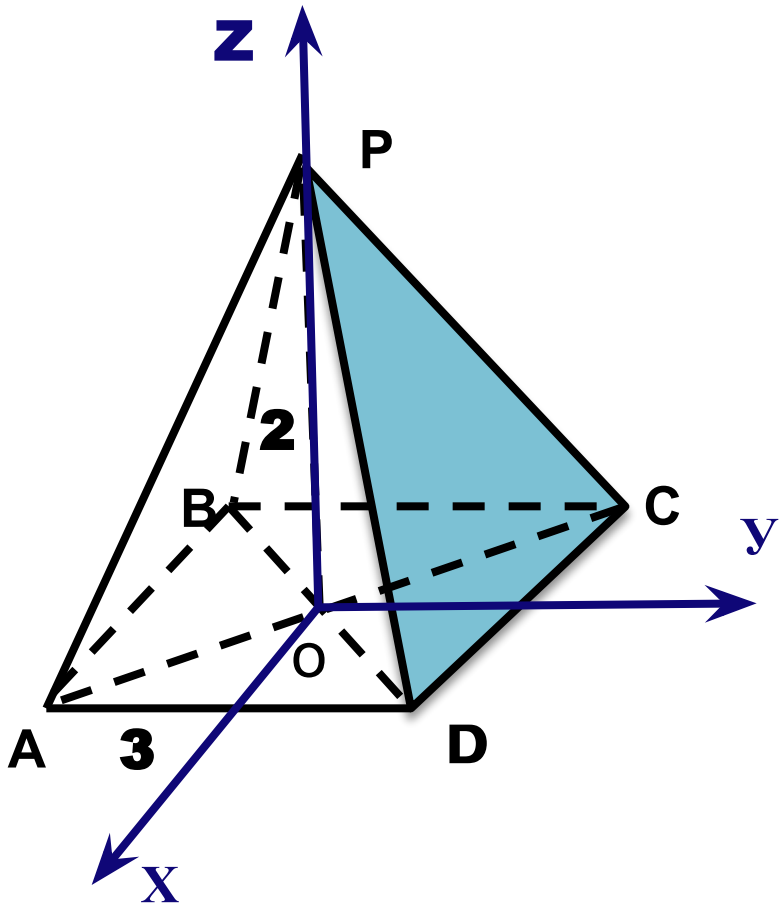

1.Найти координаты точек **A, P, C, D**.

2. Составить уравнение плоскости (PCD**):** **ax+вy+cz+d= 0.**

3. Найти расстояние от точки **A** $(x_0;y_0;z_0)$ до плоскости (PCD) по формуле:

$$\rho = \frac{|ax_0+by_0+cz_0+d|}{\sqrt{a^2+b^2+c^2}}$$

Преимущества метода

- работа по алгоритму
- удобно ввести прямоугольную систему координат

Недостатки метода

- решение системы из трех уравнений с четырьмя переменными
- трудно запоминающаяся формула

Вычисление угла между плоскостями

Способы решения задачи:

- поэтапно-вычислительный способ;
- координатный метод.

Основные понятия и определения

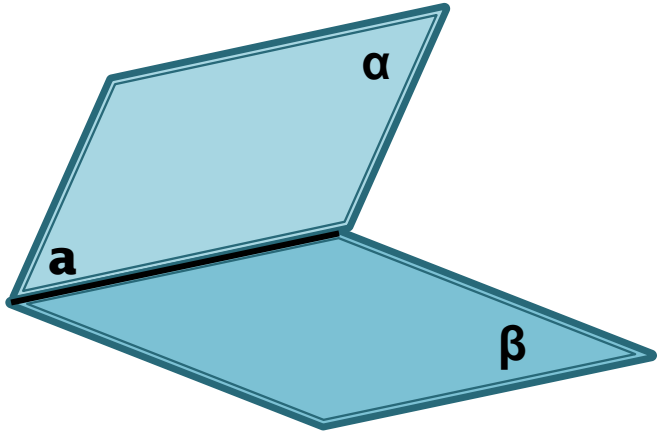

Двугранным углом называется фигура, образованная двумя полуплоскостями с общей границей, не принадлежащими одной плоскости.

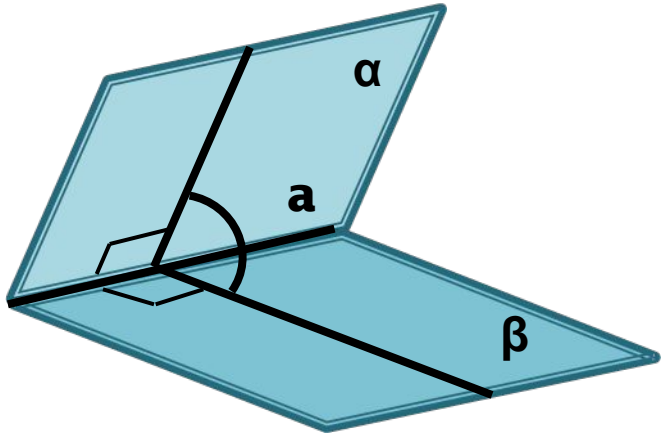

Градусной мерой двугранного является градусная мера его линейного угла.

Основные понятия и определения

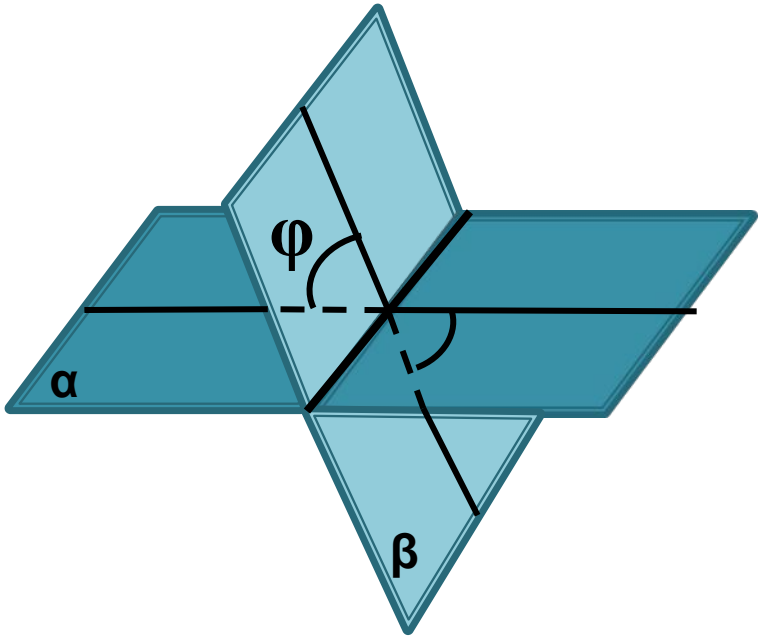

Две пересекающиеся плоскости образуют четыре двугранных угла. Углом между этими плоскостями называется двугранный угол, не превосходящий остальные двугранные углы.

Основные понятия и определения

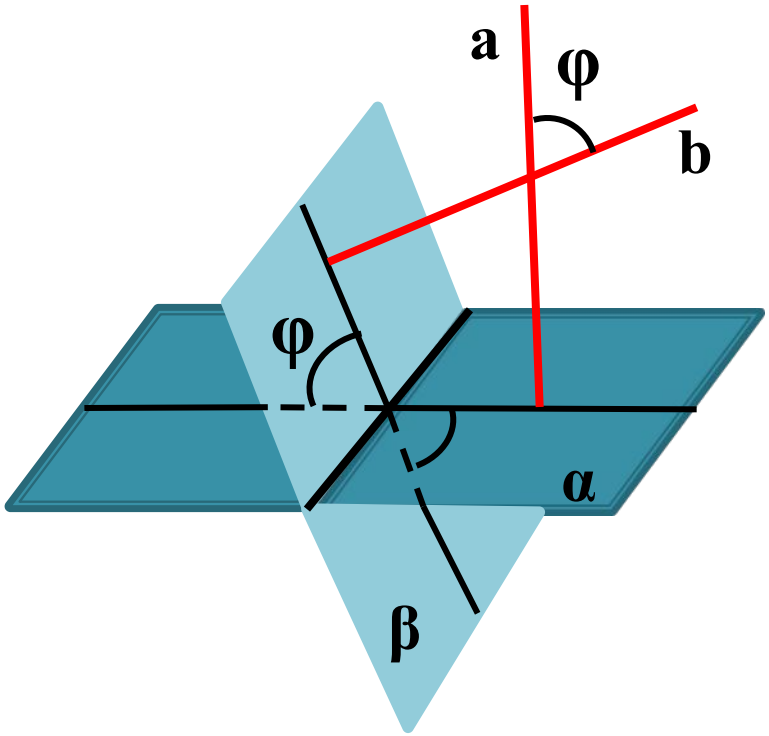

Угол между двумя плоскостями α и β можно найти, как угол:

- между плоскостями, параллельными данным плоскостям α и β ;
- между перпендикулярами a и b к данным плоскостям.

Задача № 2.

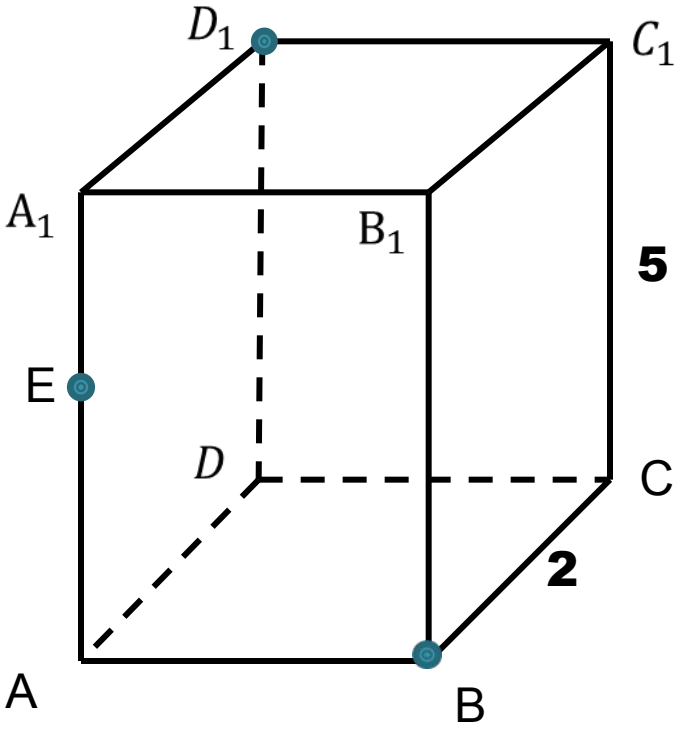

Вычисление угла между плоскостями

№2. В правильной четырехугольной призме $ABCDA_1B_1C_1D_1$ стороны основания равны 2, а боковые ребра равны 5.

На ребре AA_1 отмечена точка E так, что $AE:EA_1=3:2$.

Найдите угол между плоскостями ABC и BED_1.

Поэтапно – вычислительный метод:

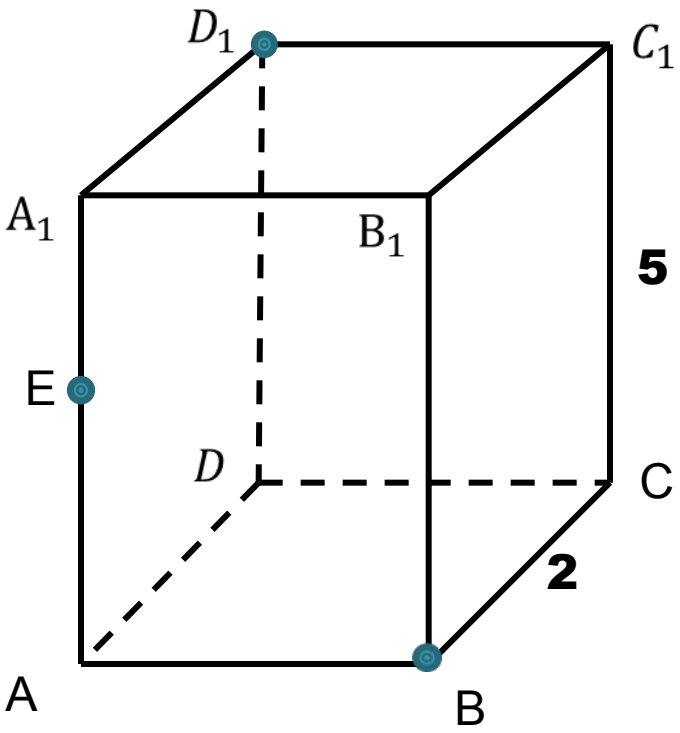

Двугранный угол?

Линейный угол двугранного угла?

Поэтапно – вычислительный метод:

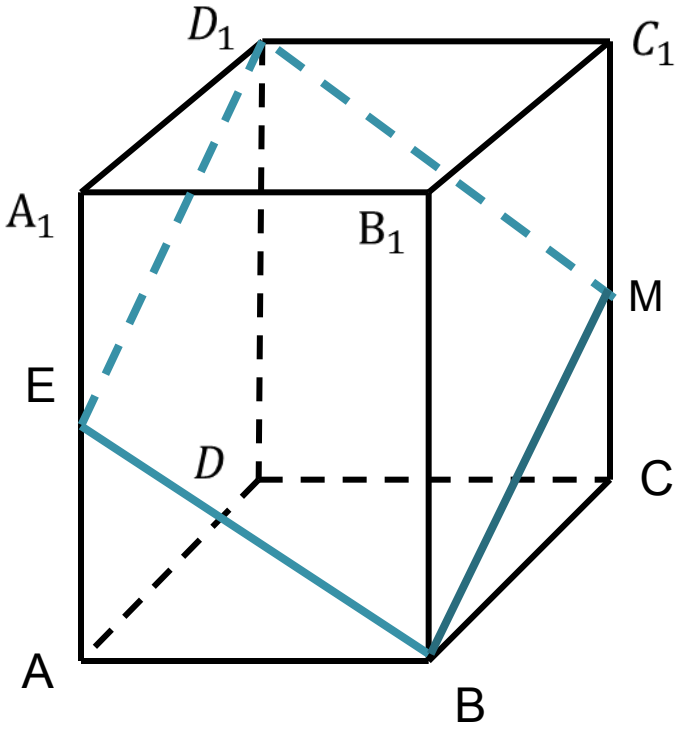

Поэтапно – вычислительный метод:

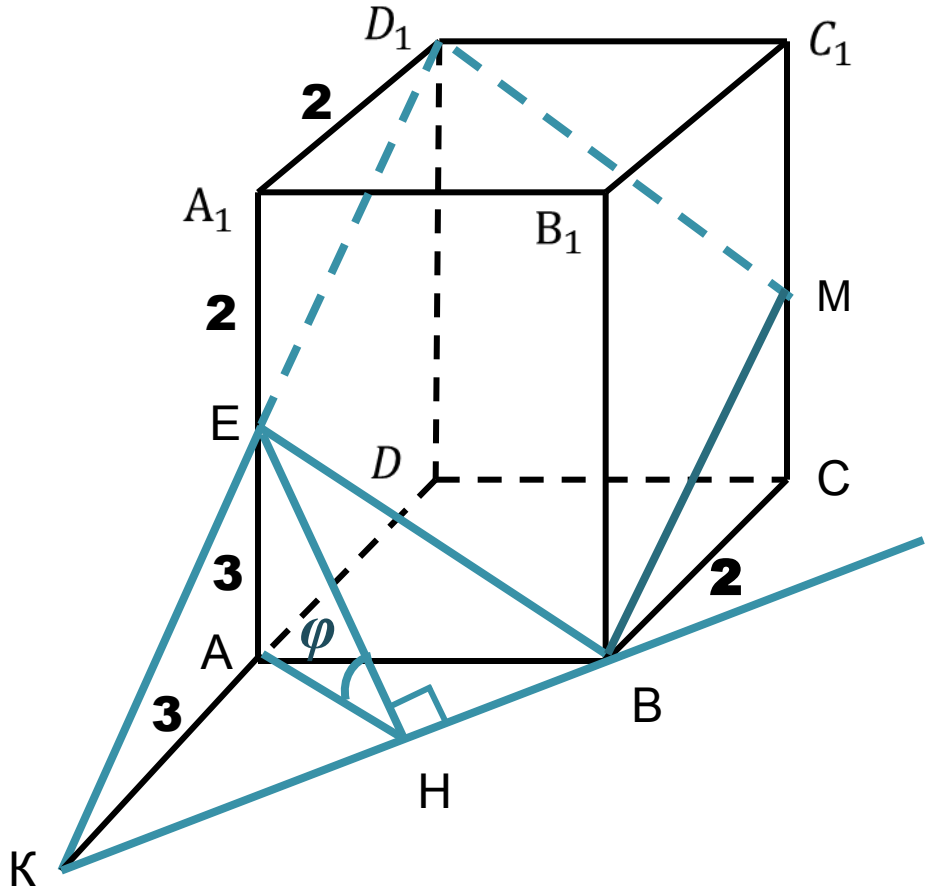

Поэтапно – вычислительный метод:

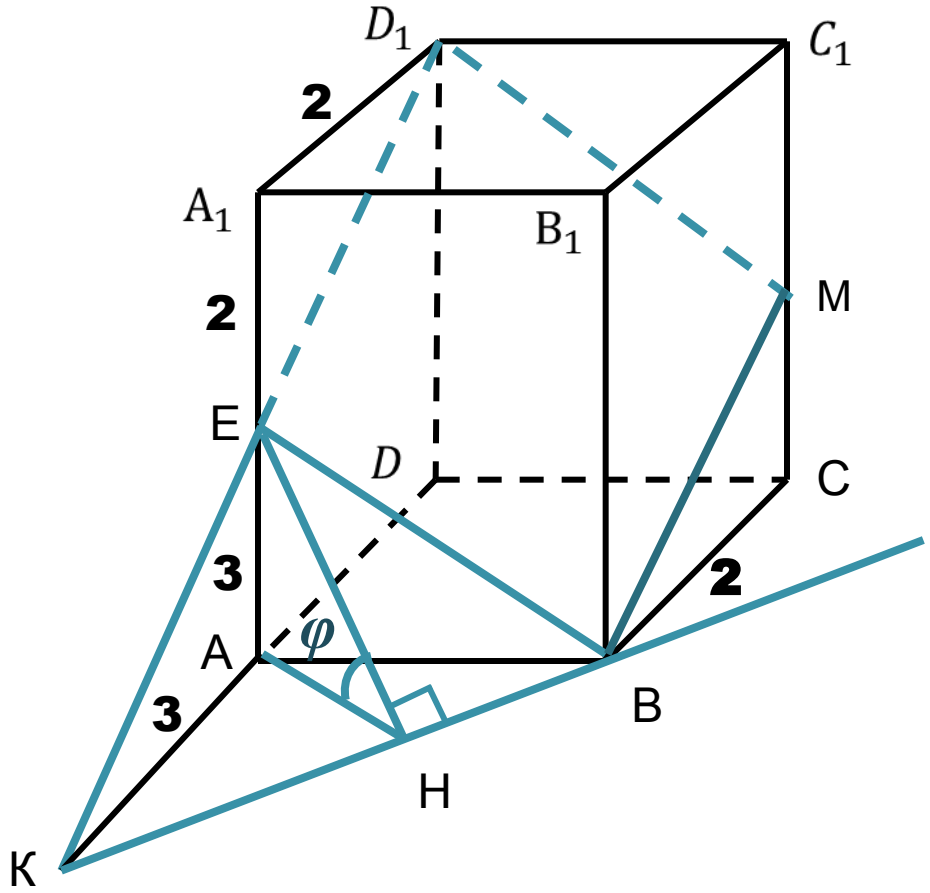

К –точка пересечения прямой ED_1 с плоскостью (АВС).

∠ЕНА-линейный угол двугранного угла ЕКВА.

$S_{АКВ} = \frac{1}{2}КА * АВ = \frac{1}{2}КВ * АН,$

$КА * АВ = КВ * АН,$

$АН = \frac{КА * АВ}{КВ}.$

В Δ ЕАН $tg\ \varphi = \frac{ЕА}{АН}.$

Преимущества метода

- несложные математические расчеты
- известные математические формулы

Недостатки метода

- нестандартность ситуации
- требует развитого пространственного мышления и уверенного владения теоретическим материалом

Координатный метод:

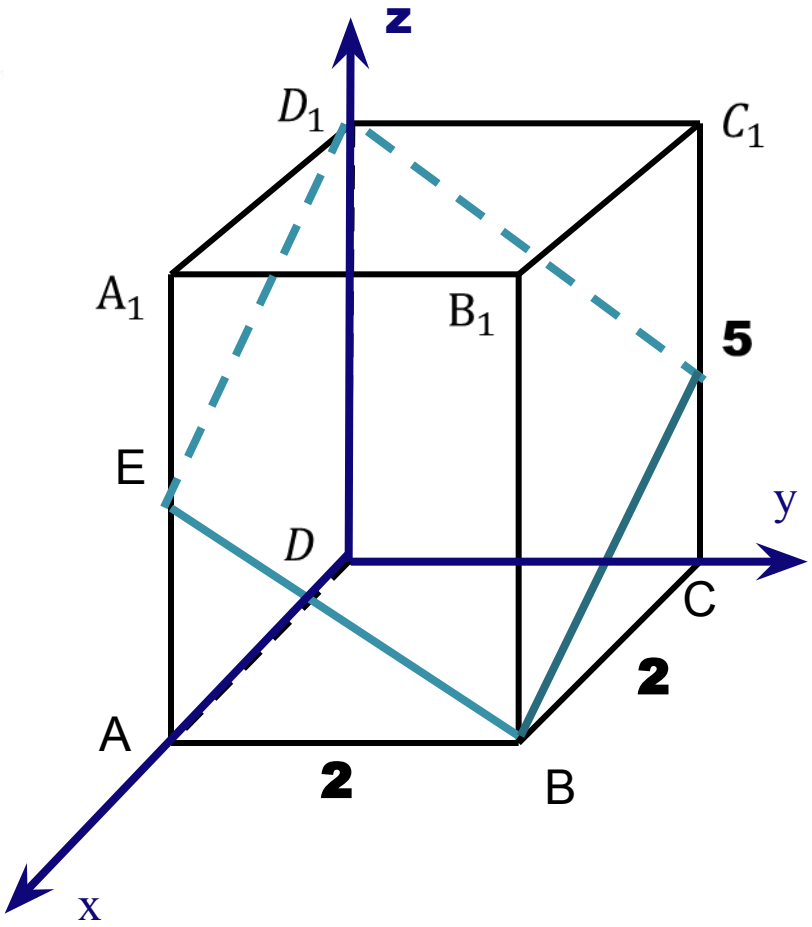

1. Найти координаты точек B, E, D_1.

2. Составить уравнение плоскости

(BED_1): $ax+by+cz+d=0$.

3. $\angle$ (ABC), (BED_1) $=\angle\overrightarrow{AE}, \overrightarrow{n}$,

где векторы $\overrightarrow{AE}$ и $\overrightarrow{n}$ - векторы нормали к данным плоскостям.

$$\cos\angle(ABC), (BED_1) = |\cos\angle\overrightarrow{AE}, \overrightarrow{n}| =$$

$$= \frac{|x_1 * x_2 + y_1 * y_2 + z_1 * z_2|}{\sqrt{x_1{}^2 + y_1{}^2 + z_1{}^2} * \sqrt{x_2{}^2 + y_2{}^2 + z_2{}^2}}$$

Преимущества метода

- работа по алгоритму
- удобно ввести прямоугольную систему координат
- не требуется проводить дополнительные построения

Недостатки метода

- решение системы уравнений с тремя неизвестными
- в формуле возможна ошибка с выбором тригонометрической функции

Вычисление расстояния между скрещивающимися прямыми

Способы решения задачи:

- поэтапно-вычислительный метод;
- метод проекций.

Основные понятия и определения

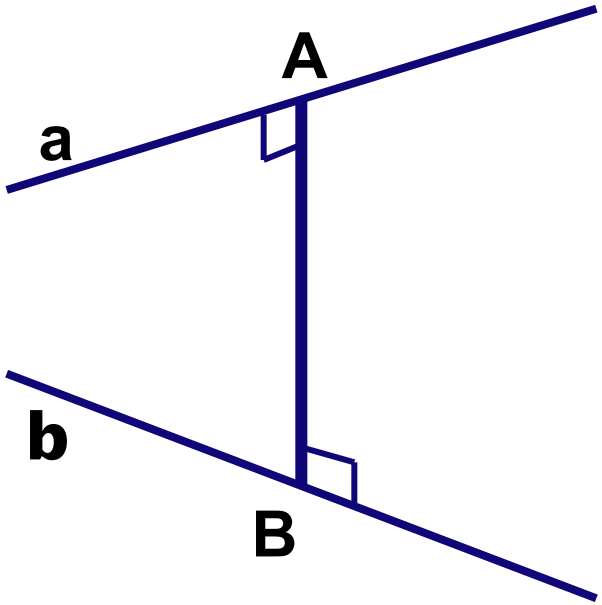

Расстояние между двумя скрещивающимися прямыми равно длине их общего перпендикуляра.

Основные понятия и определения

Для вычисления расстояния между двумя скрещивающимися прямыми можно:

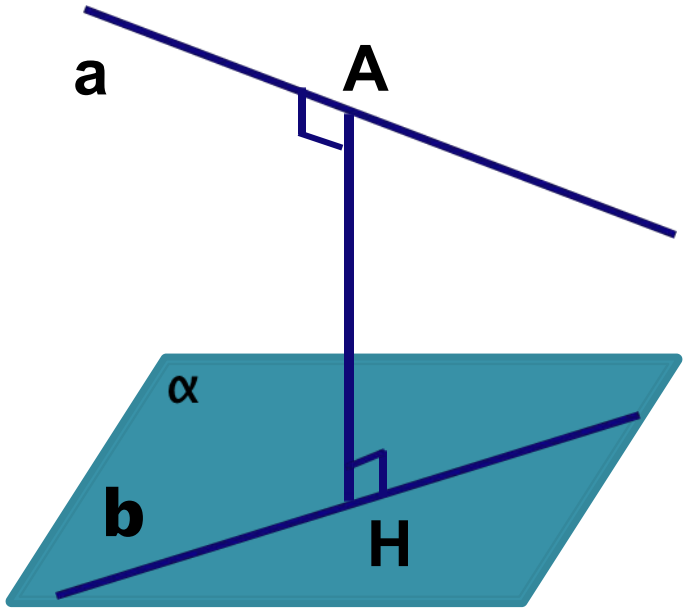

- построить плоскость, содержащую одну из прямых и параллельную второй, искомое расстояние равно расстоянию от какой-нибудь точки второй прямой до построенной плоскости;

Основные понятия и определения

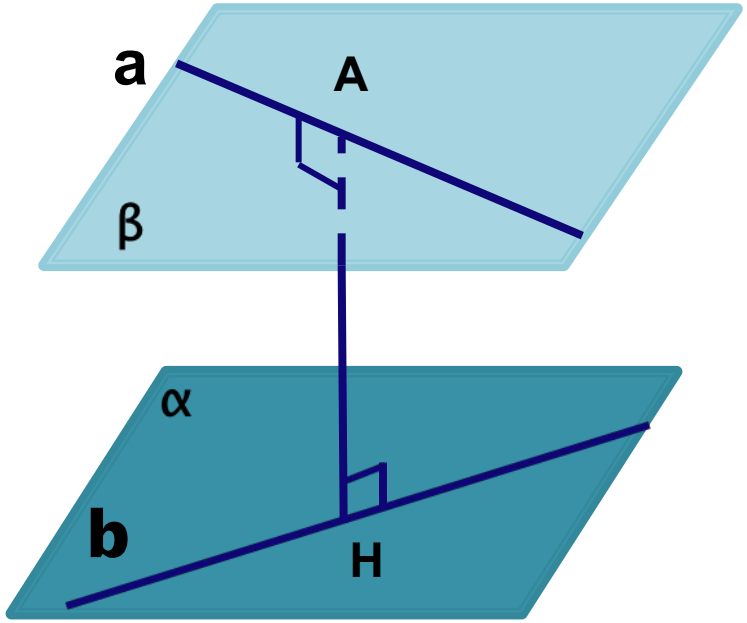

- заключить данные прямые в параллельные плоскости, проходящие через данные скрещивающиеся прямые , и найти расстояние между этими плоскостями;

Основные понятия и определения

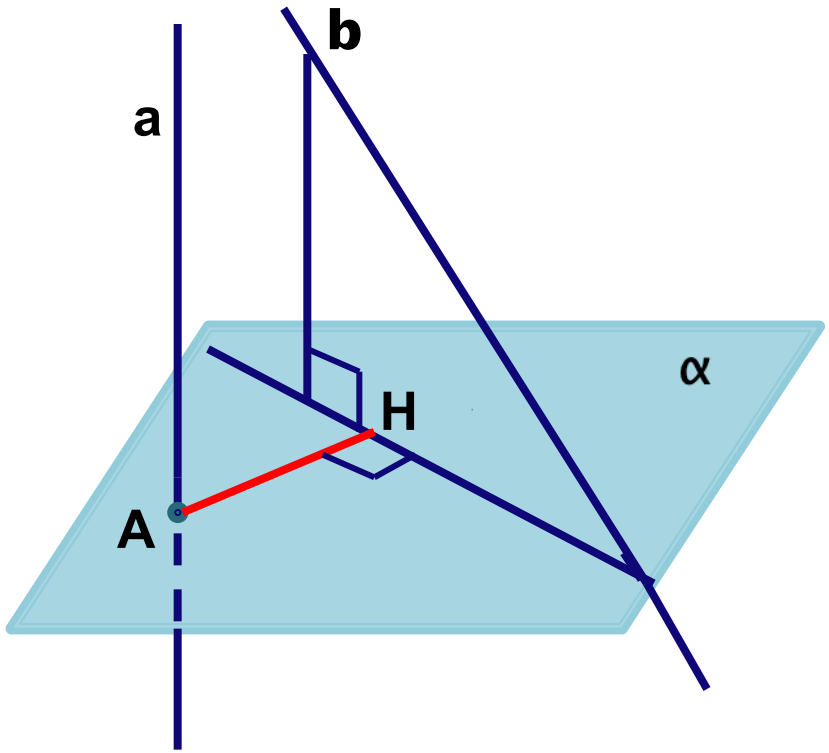

- построить плоскость, перпендикулярную одной из двух прямых, и построить проекцию второй прямой на эту плоскость, искомое расстояние – есть расстояние между проекциями этих прямых на построенную плоскость
(метод проекций) .

Задача № 3.

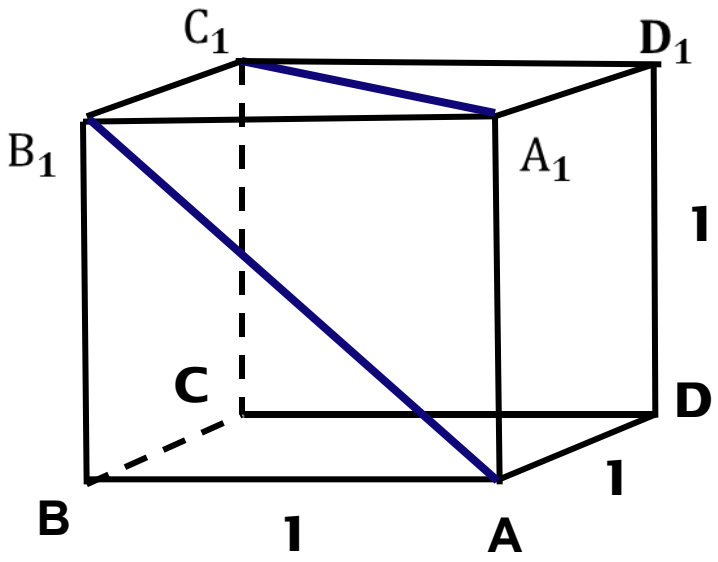

Вычисление расстояния между скрещивающимися прямыми

№ 3. В единичном кубе $ABCDA_1B_1C_1D_1$ найдите расстояние между прямыми AB_1 и A_1C_1.

Поэтапно – вычислительный метод:

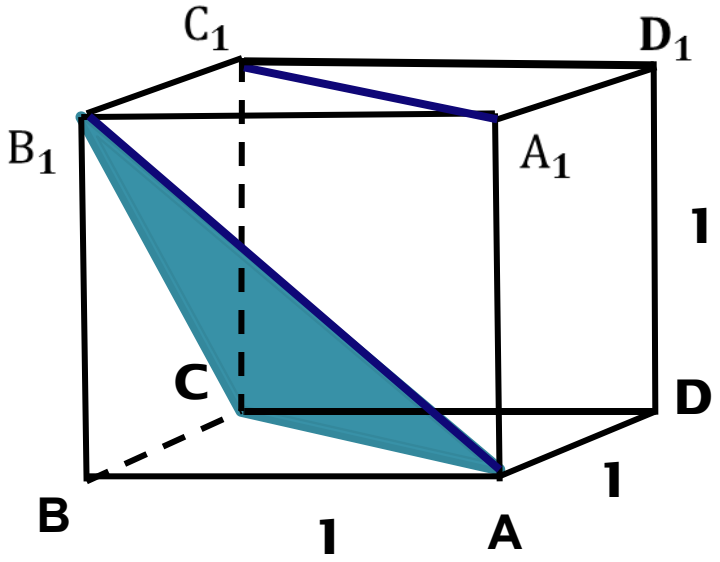

$AC \parallel A_1C_1$,

$A_1C_1 \parallel (AB_1C)$,

$\rho(A_1C_1, AB_1) =$

$= \rho(A_1C_1, (AB_1C)) =$

$= \rho(C_1, (AB_1C))$.

Далее координатный метод или метод объемов.

Преимущества метода

- наглядность
- простота дополнительных построений

Недостатки метода

- требует определенных навыков и владения теоретическим материалом

Метод проекций:

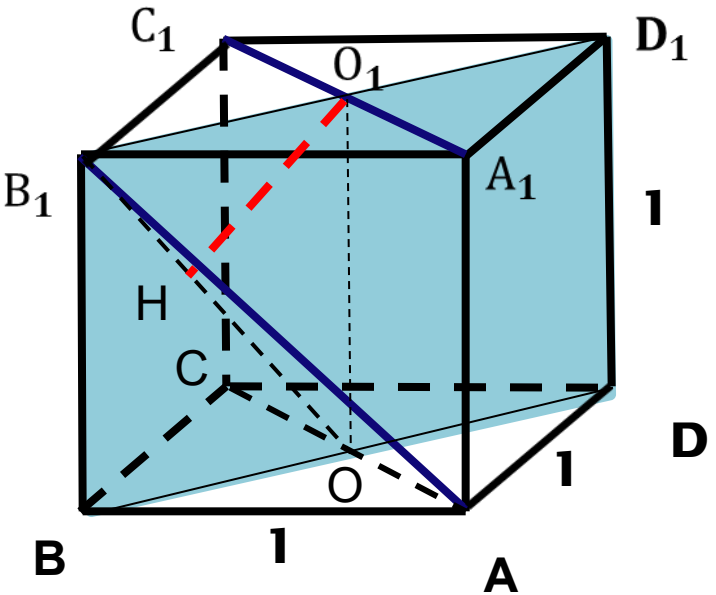

$(B_1BD) \perp A_1C_1$,
B_1O – проекция прямой B_1A на плоскость (B_1BD) .

$\rho\,(AB_1\,;\,A_1C_1) =$
$\rho\,(O_1;\,OB_1) = O_1H.$

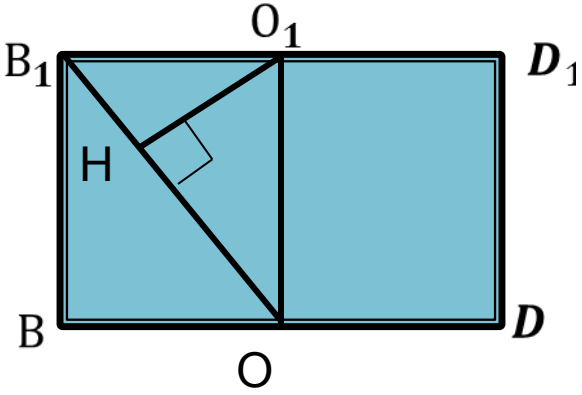

O_1H – высота прямоугольного треугольника B_1O_1O,

$$O_1H = \frac{B_1O_1 * OO_1}{B_1O}$$

Преимущества метода

- простые вычисления
- возможность применить в более сложной ситуации

Недостатки метода

- сложные дополнительные построения
- требует пространственного мышления

Порешаем?

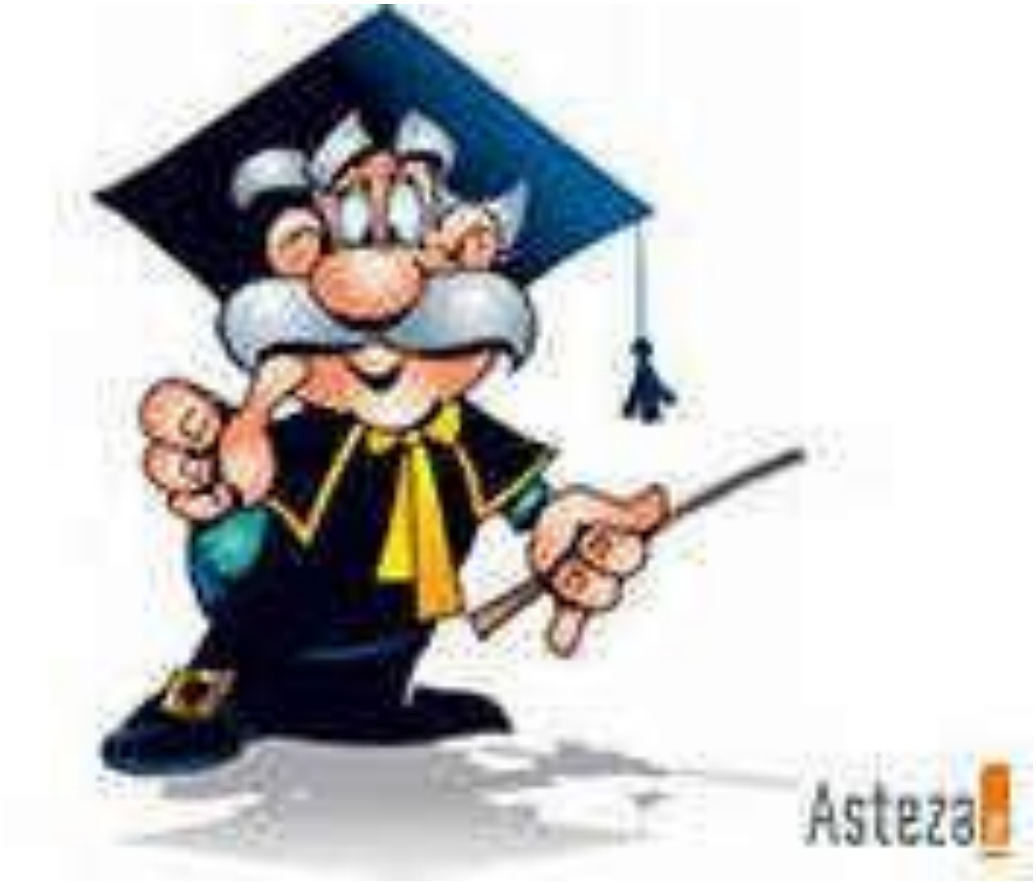

Порешаем?

***№ 4.**

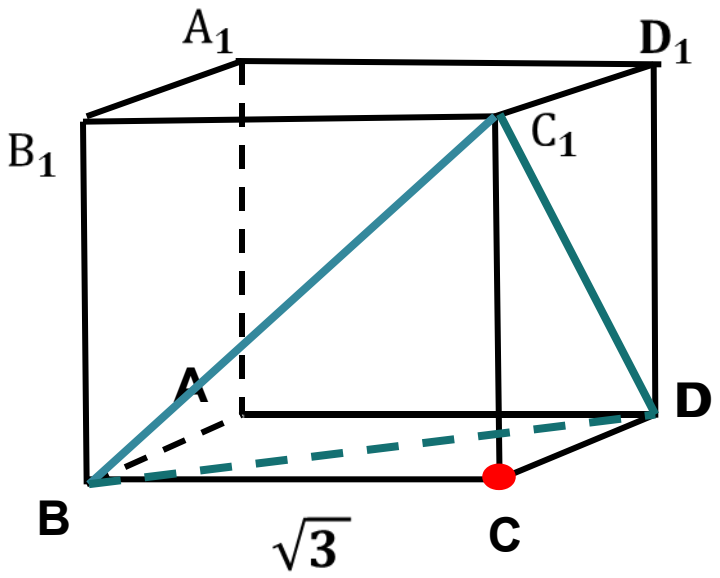

Ребро куба $ABCDA_1B_1C_1D_1$ равно $\sqrt{3}$. Найдите расстояние от вершины C до плоскости (BDC_1).*

Используемые материалы:

- Учебник Геометрия 10-11 класс, Л.С.Атанасян, Просвещение, М, 2010 г;
- Математика, ЕГЭ 2013 , Многогранники, типы задач и методы их решения, Корянов А.Г., Прокофьев А.А.;
- Математика, ЕГЭ 2013, типовые тестовые задания, Семенов А.Л., Ященко И.В. Экзамен, М, 2013 г;
- Alexlarin.net 2013.

Спасибо за сотрудничество!

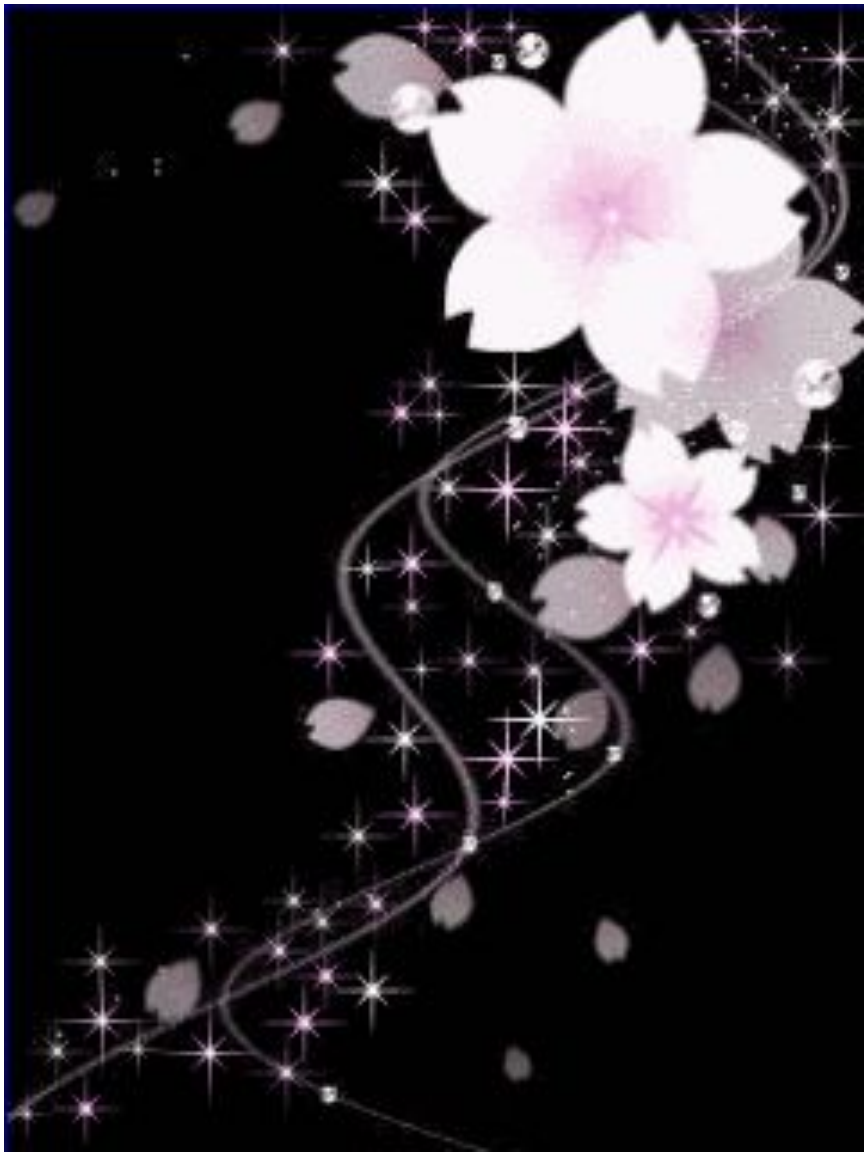

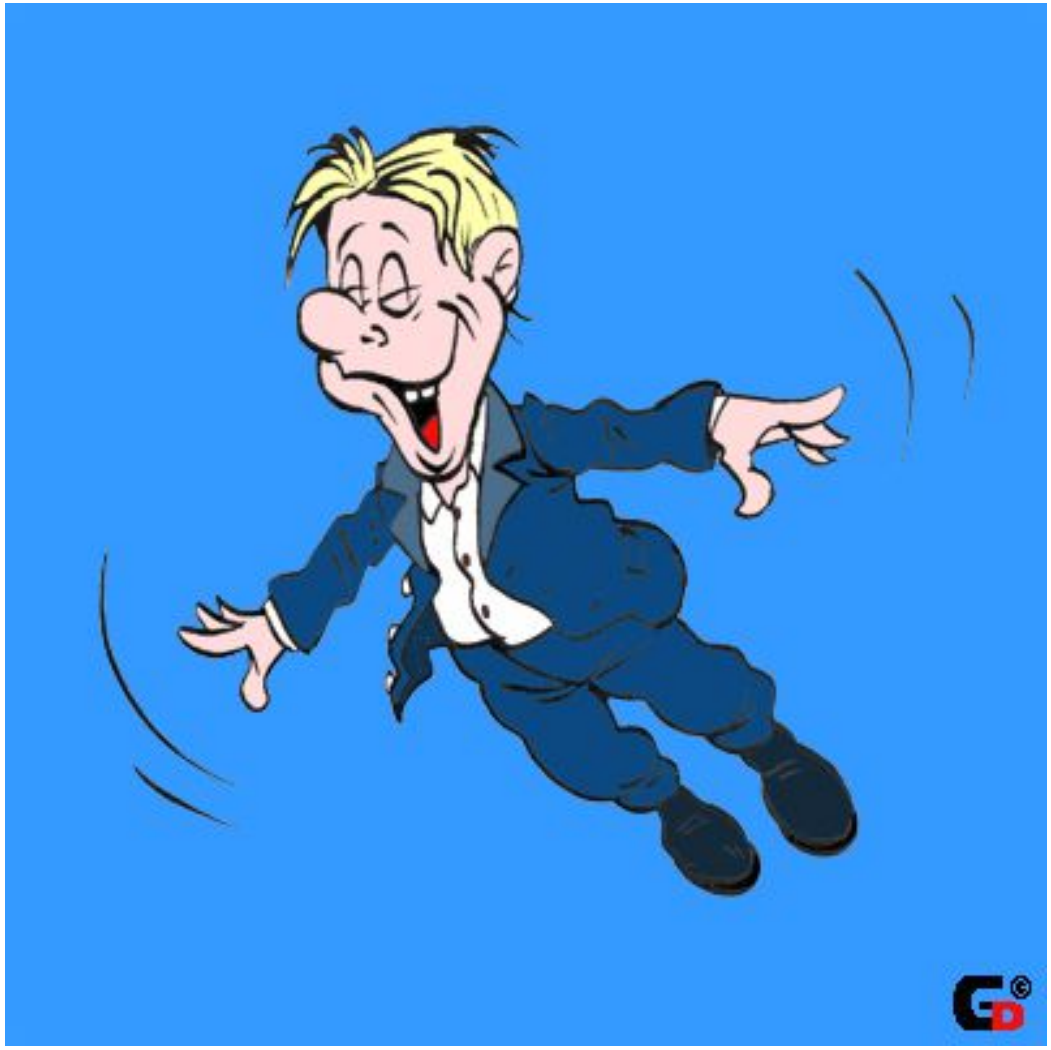

Коллеги, желаю Вам успехов и достижений !