Программа «Школа XXI века»
Математика. 2 класс

Углы. Прямой угол.

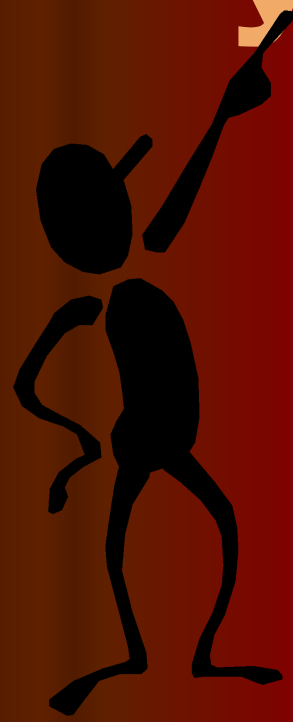

Иващенко Елена Викторовна

Где в своей жизни человек встречается с понятием угол?

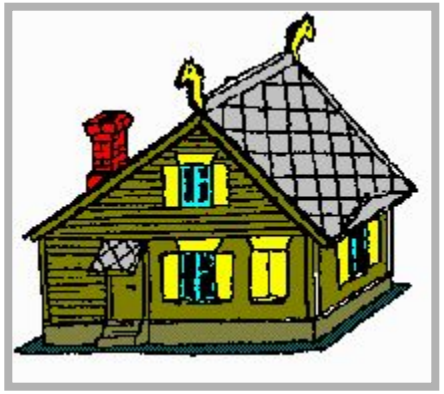

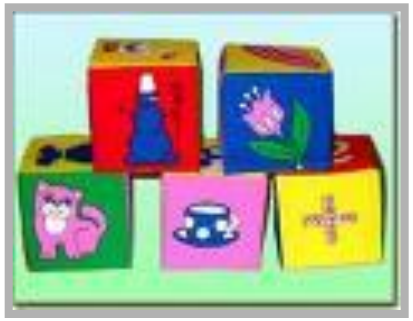

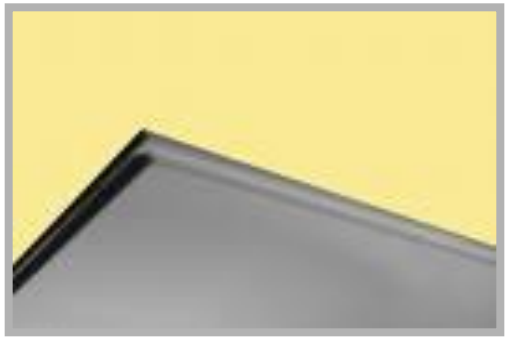

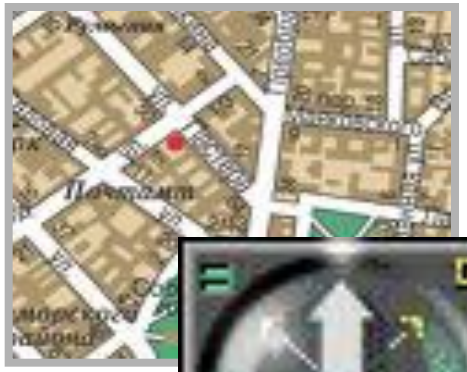

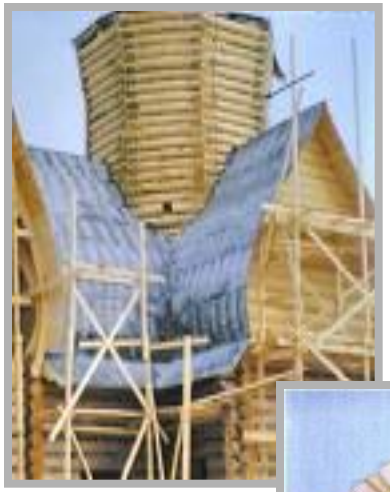

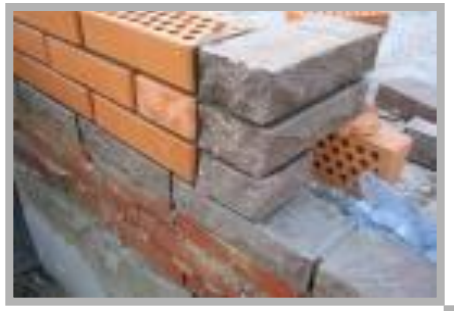

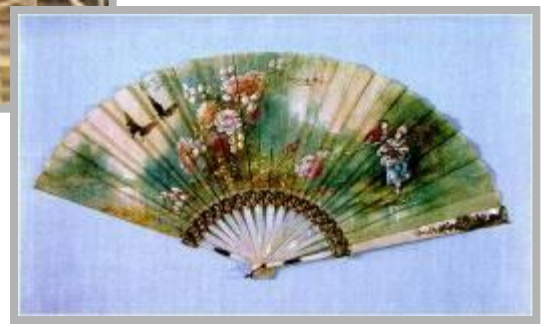

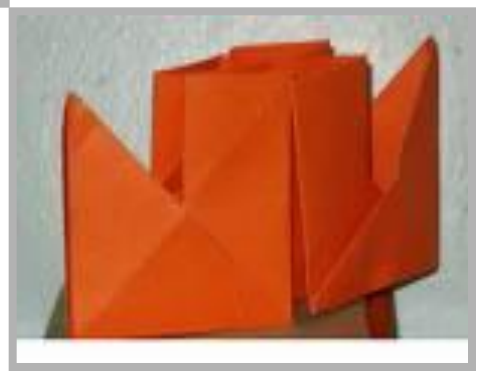

Угол

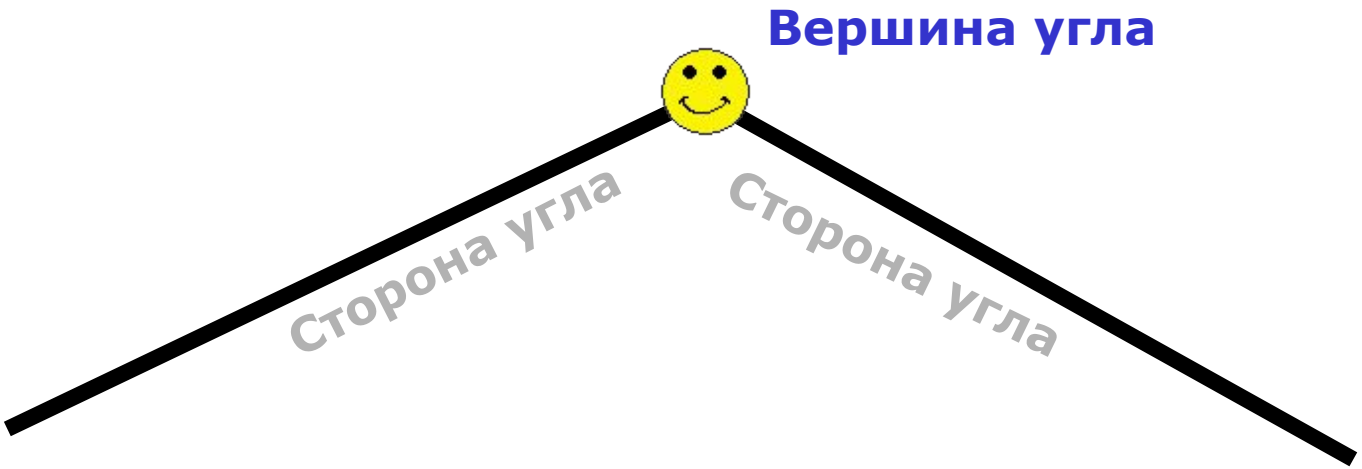

От вершины по лучу
Словно с горки покачу.
Только луч теперь -
«она»:
Он зовется «сторона».

Угол

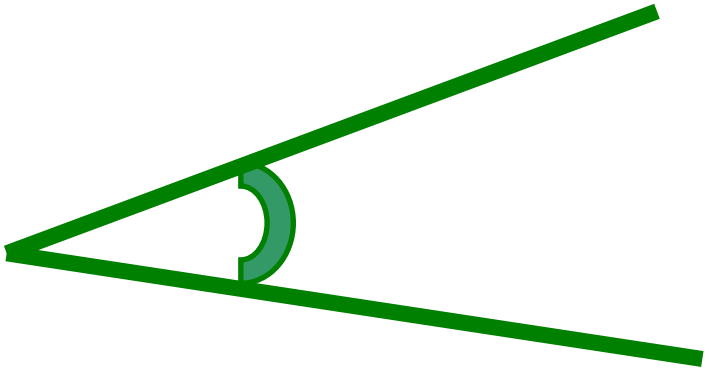

это два луча с общим началом и внутренней областью, ограниченной этими лучами.

Покажите несколько углов, изображенных на чертеже

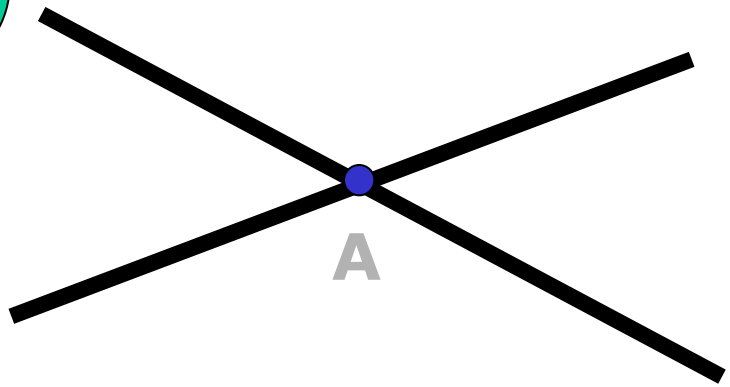

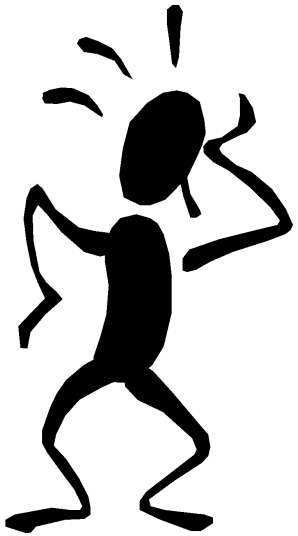

Как отличить один угол от другого? Придумайте несколько способов.

Вершина А

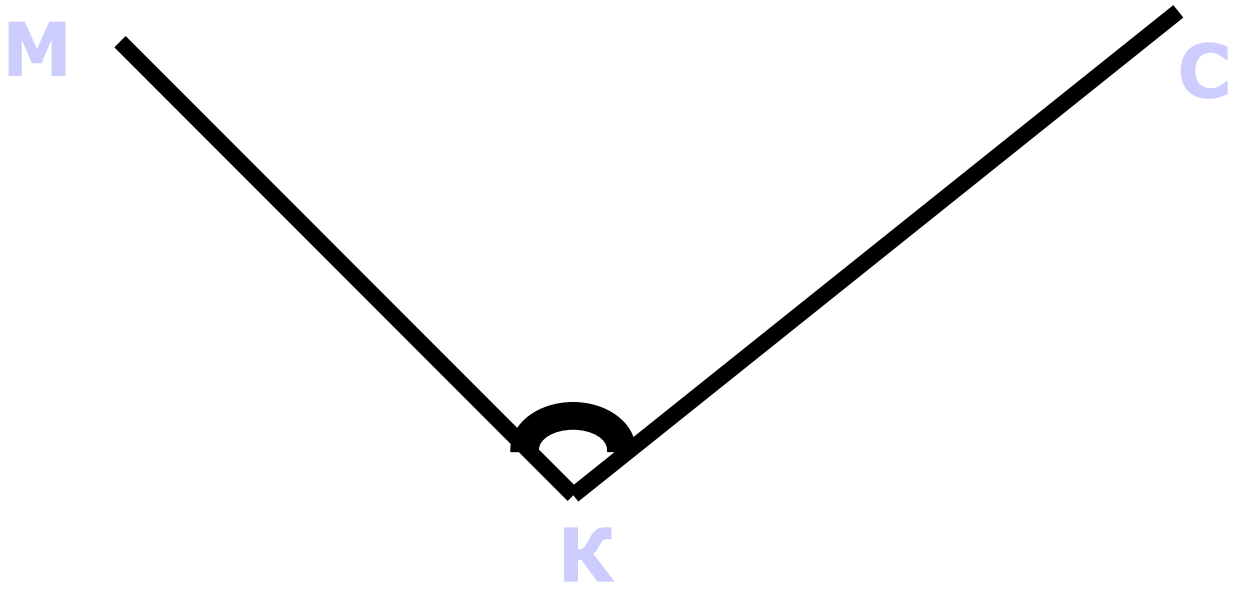

На этом чертеже все углы имеют общую вершину А и называются углами А.

∠МКС ∠СКМ

карточка подсказка

Внимание !

Чтобы различать углы, их обозначения обычно составляют из знака $\angle$ и трех букв латинского алфавита; в середине всегда указывается буква, обозначающая вершину угла.

Запиши обозначения каждого угла двумя способами и прочитай эти обозначения

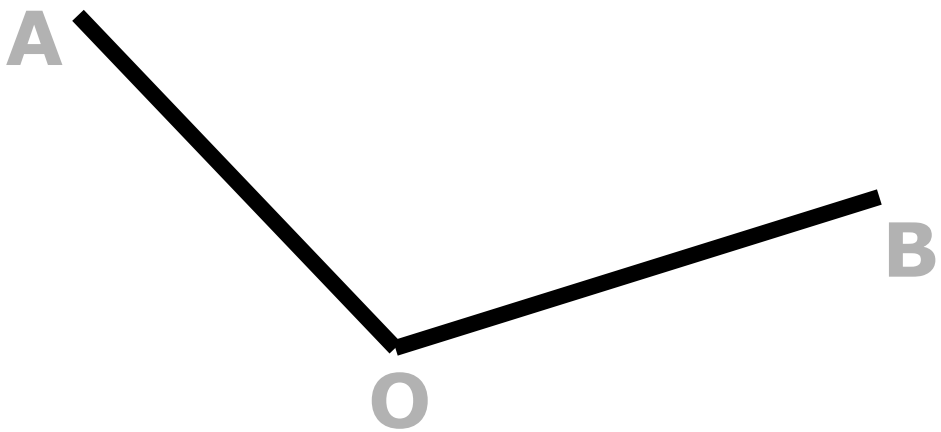

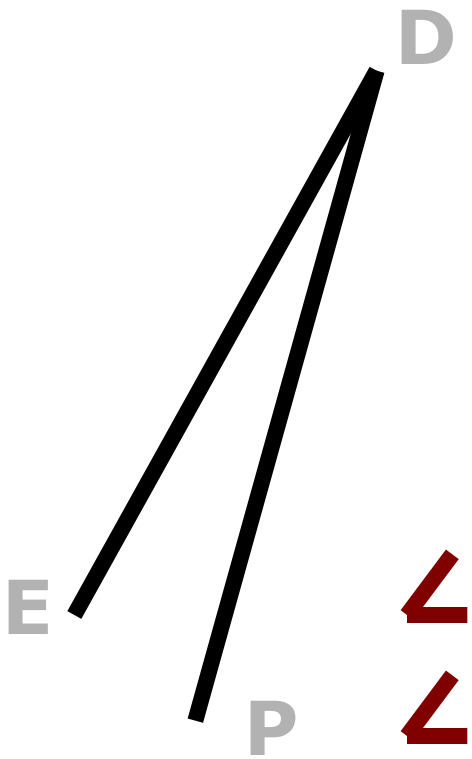

∠AOB

∠BOA

∠EDP

∠PDE

Отчет о работе пары

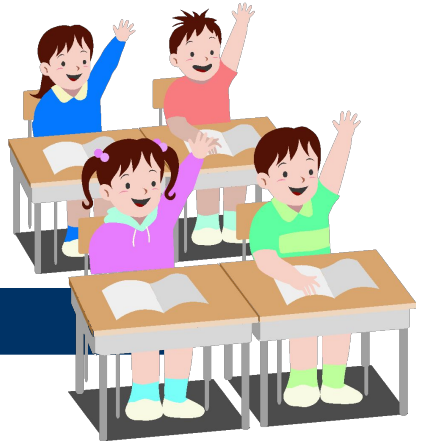

1. Рассказать какое было задание.
2. Что предприняли для выполнения задания.
3. Какого результата достигли.
4. Как оцениваете работу своей группы.

Молодцы!

Покажите на рисунке, какое у вас сейчас настроение.

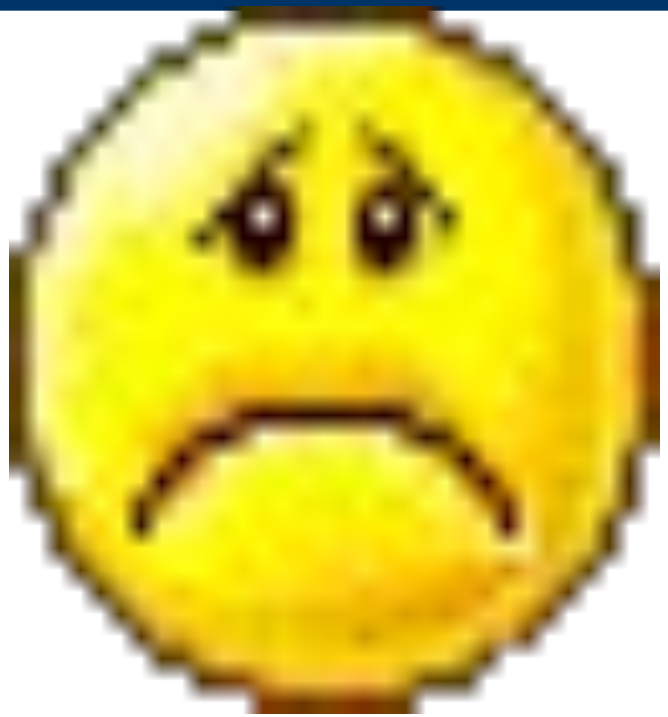

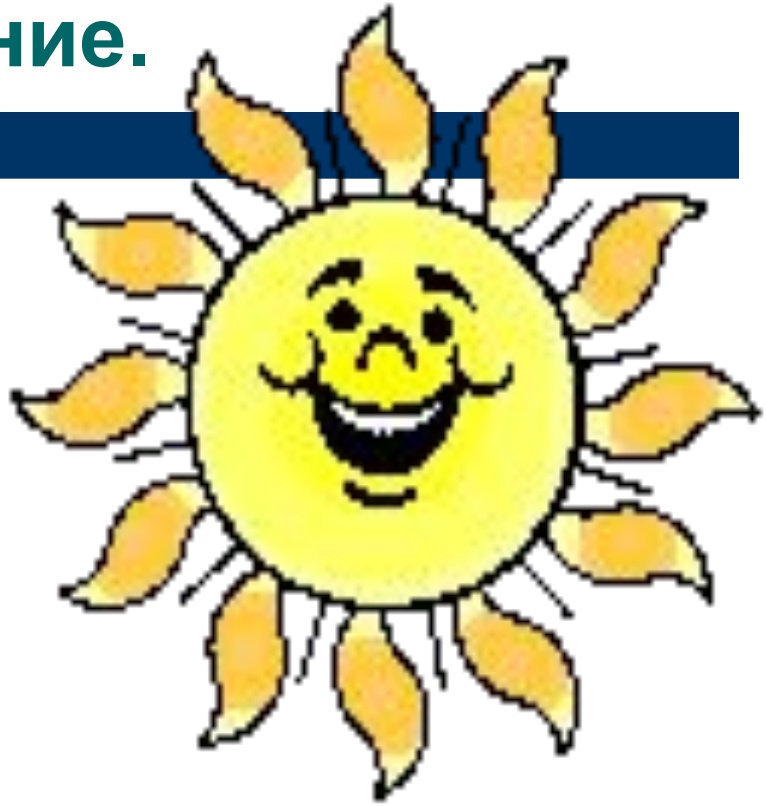

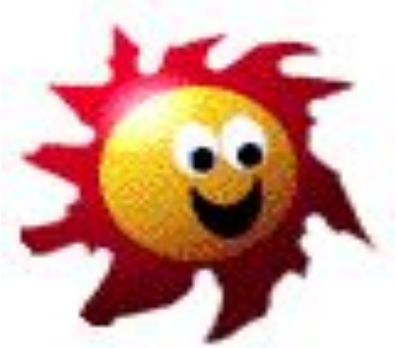

Рефлексия

СПАСИБО! БЫЛО ПРИЯТНО С ВАМИ РАБОТАТЬ!!!

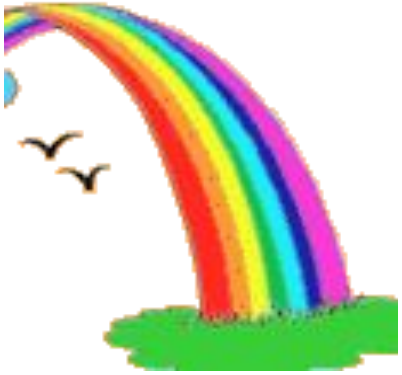