9 класс

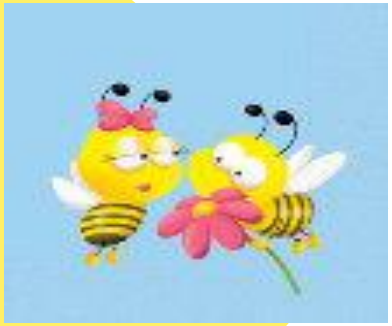

«Правильные многоугольники в природе.

Геометрия пчелиных сот»

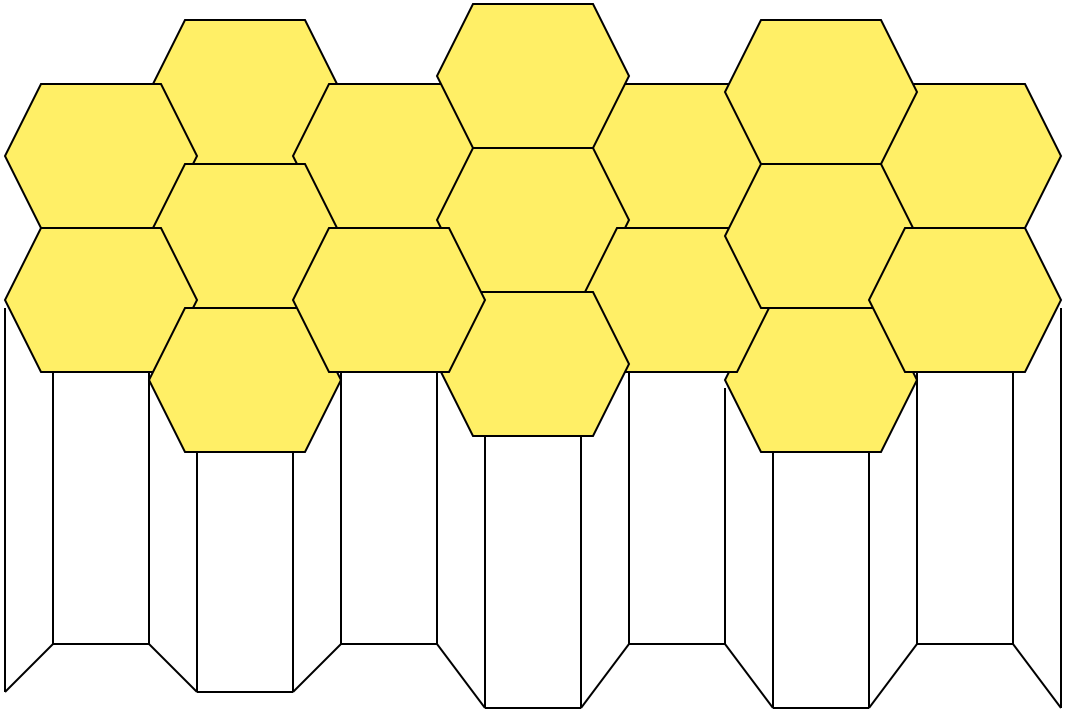

Вид сбоку

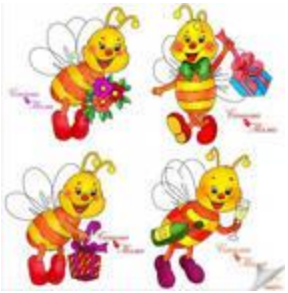

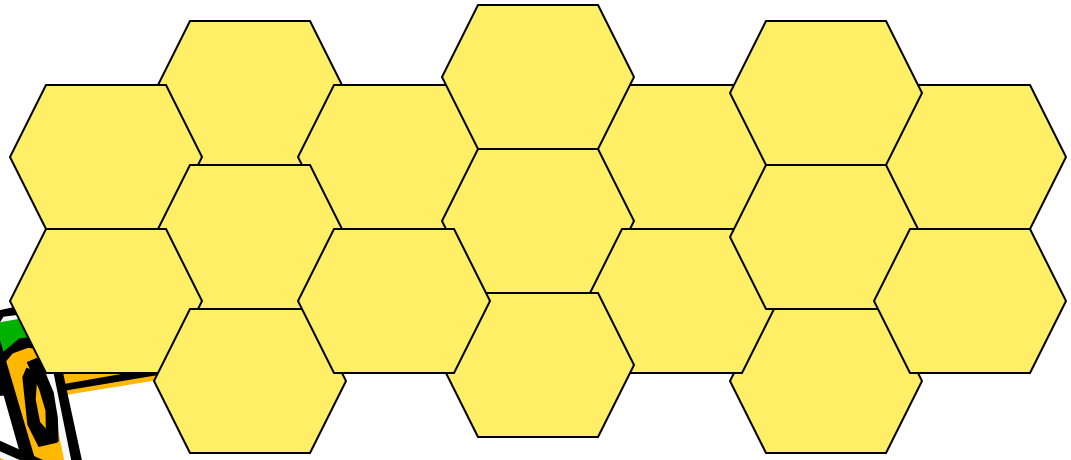

Вид сверху

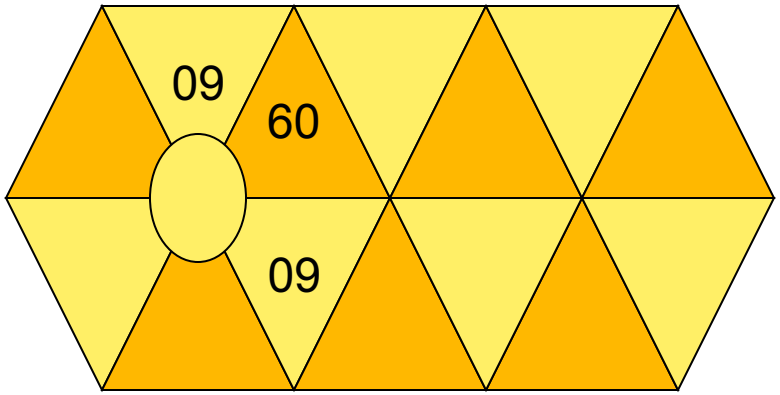

n=3

Плоскость покрыта без просветов

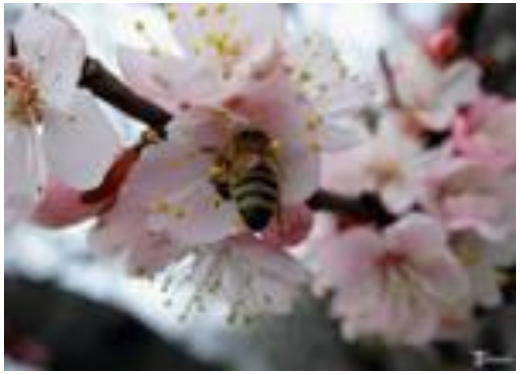

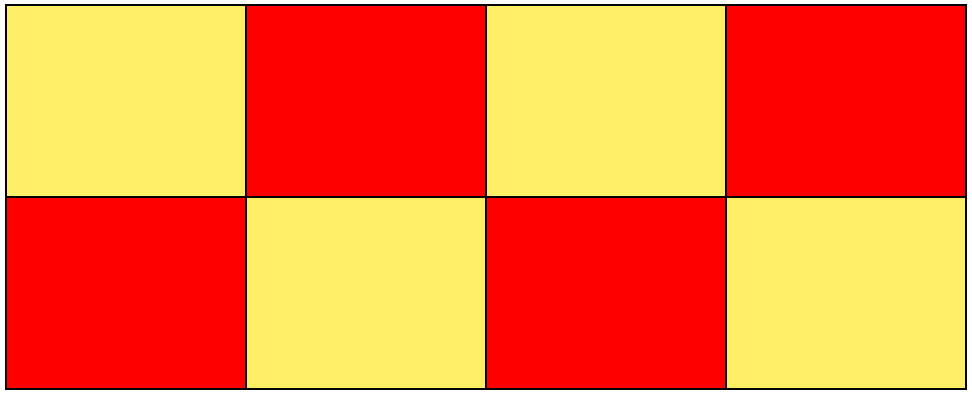

n=4

$90^0 * 4 = 360^0$

Плоскость покрыта без просветов

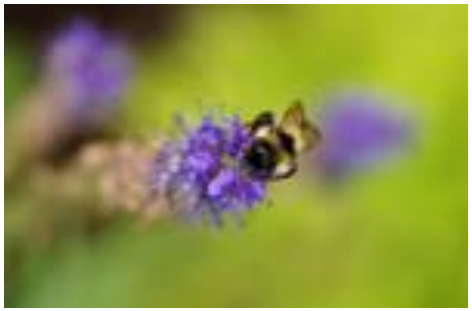

n=5

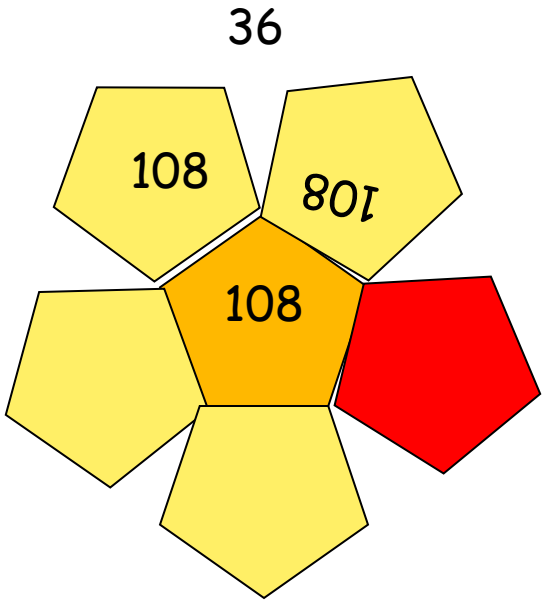

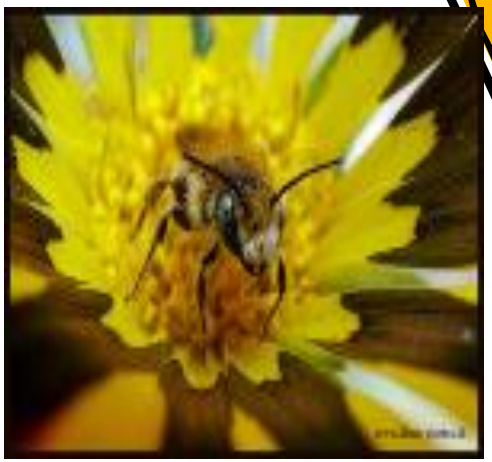

108^0*3=324^0, остается просвет в 36^0

Плоскость без просветов не покрывается

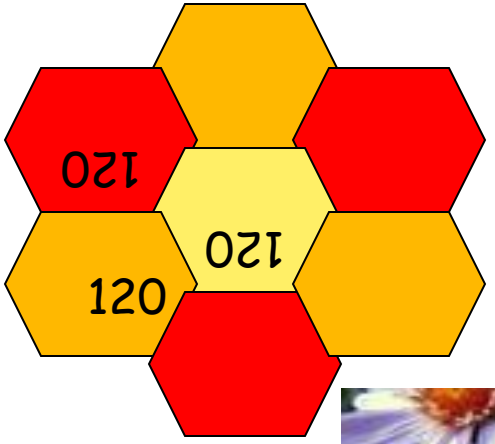

n=6

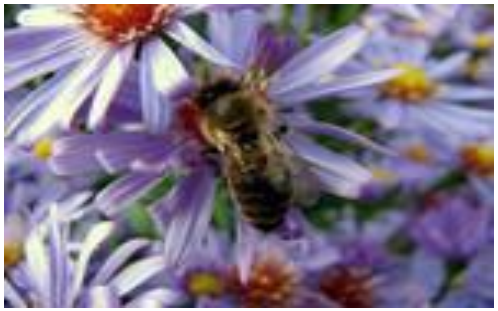

$120^0 * 3 = 360^0$

Плоскость покрыта без просветов

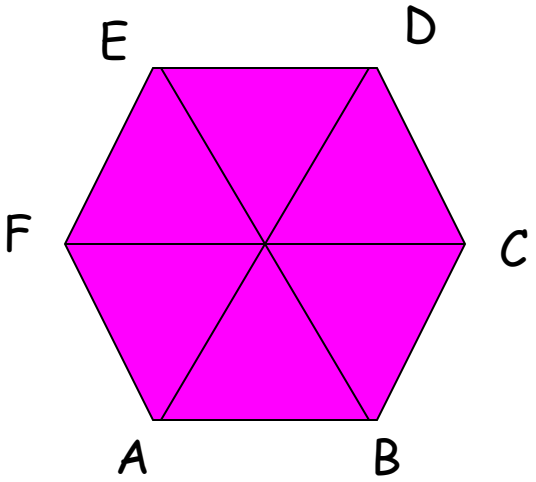

$S_6 \approx 2{,}55a^2$

$P_6 = 6a$

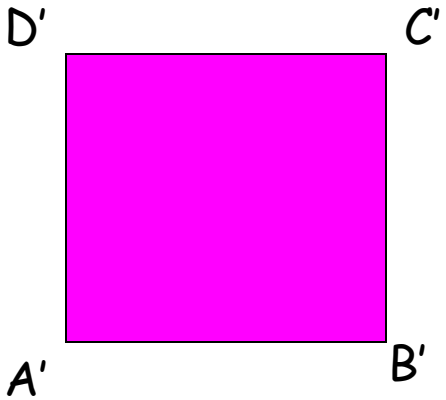

$S_4 \approx 1{,}6a^2$

$P_4 = 6{,}4a$

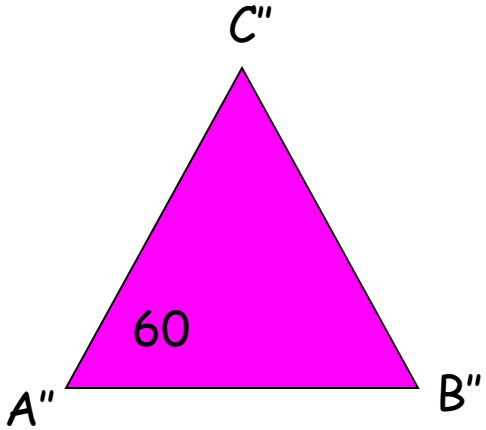

$S_3 \approx 2{,}4a^2$

$P_3 = 7{,}2a$

$P_6:P_4:P_3$

6:6,4:7,2

3:3,2:3,6

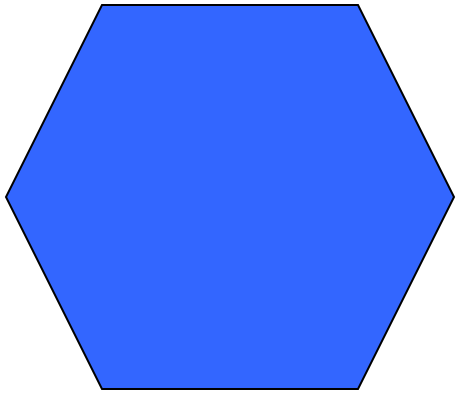

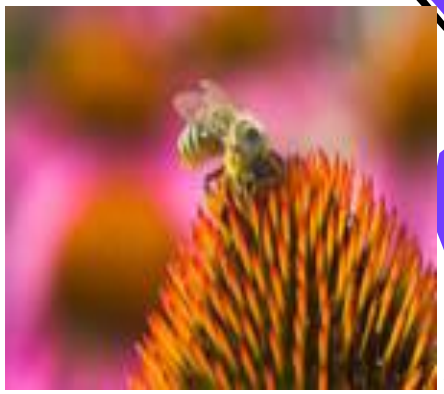

При условии одинаковой площади многоугольников наименьший периметр имеет правильный шестиугольник

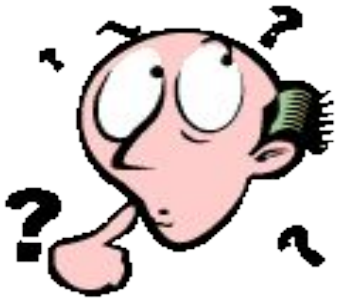

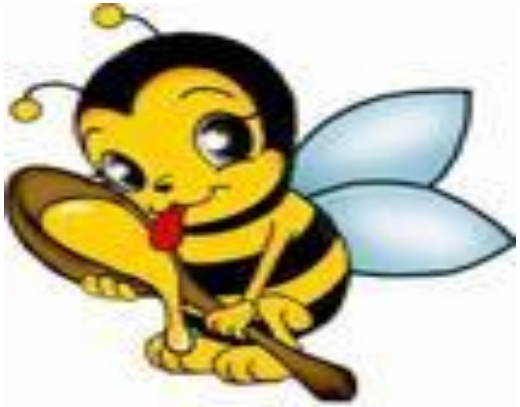

Где человек может использовать умение покрывать плоскость правильными многоугольниками?

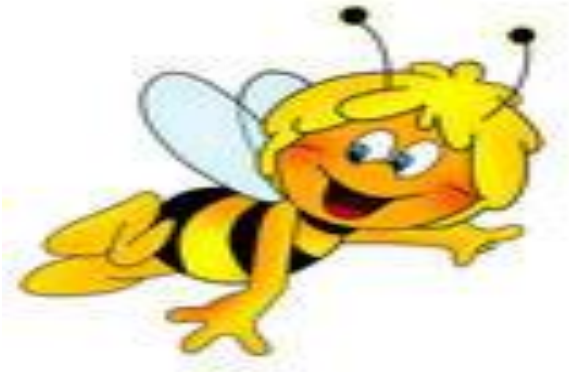

Задача человека – беречь этот мир и разумно пользоваться его дарами

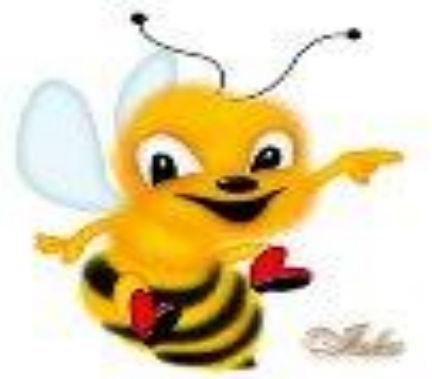

Масса одной пчелиной ноши нектара около 6 мг.

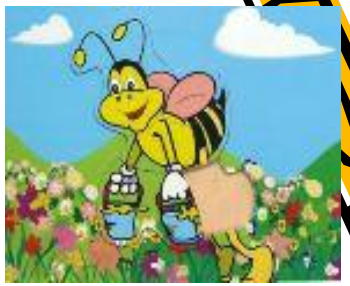

Чтобы накопить в улье 50гр меда, пчела должна сделать примерно 8333 вылета

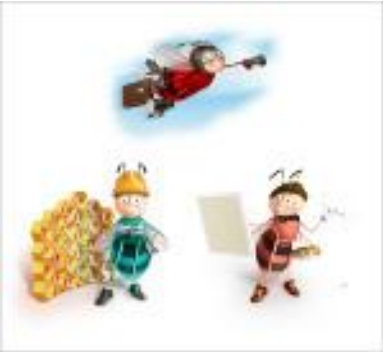

Для получения 100гр меда пчела должна облететь почти 1000000 цветков

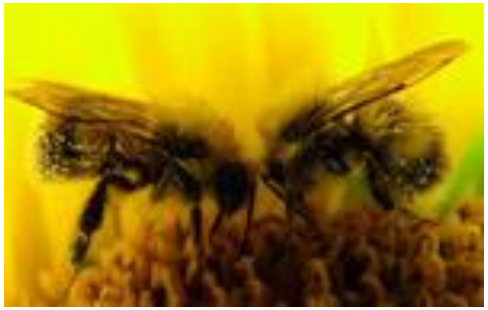

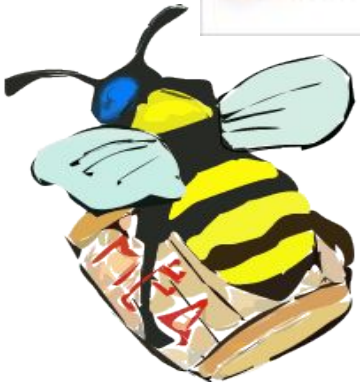

Не восхищаться пчелами нельзя!!!!

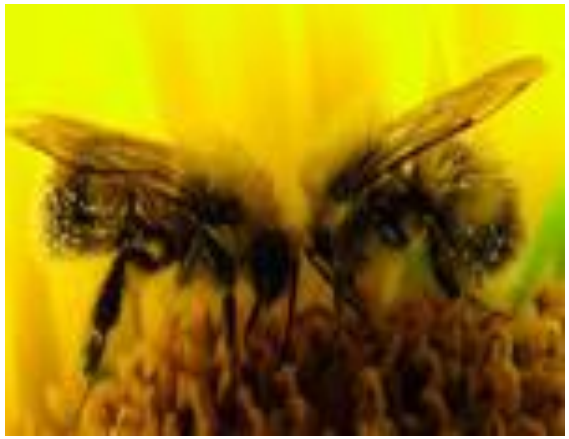

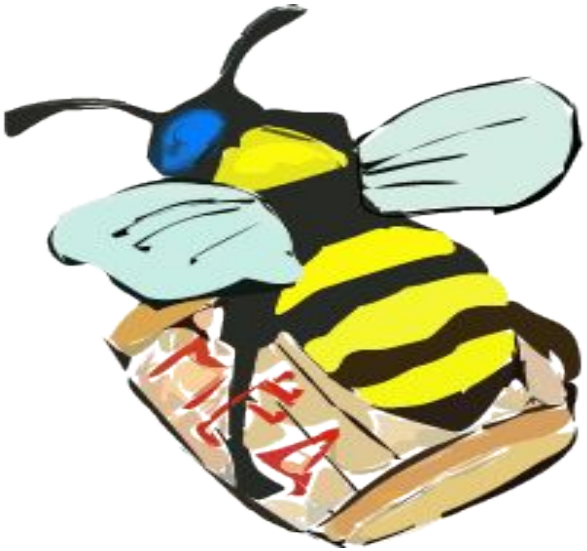