Тысяча

Урок в 5 классе

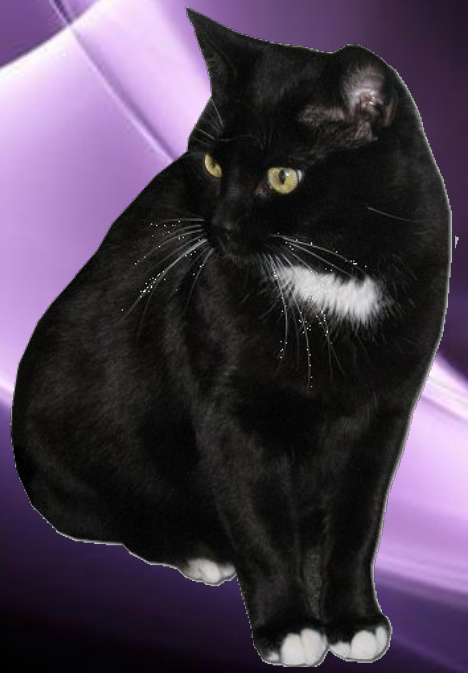

1	2	3	4	5	6	7	8	9	10

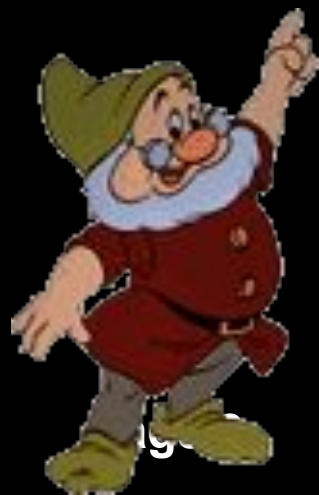

10 кубиков = 1 десяток

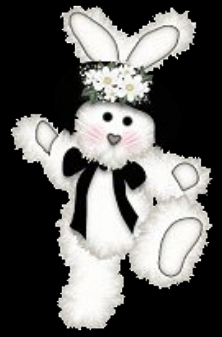

1 десяток + 1 десяток = 2 десятка

2 десятка = 20 единиц

1 десяток

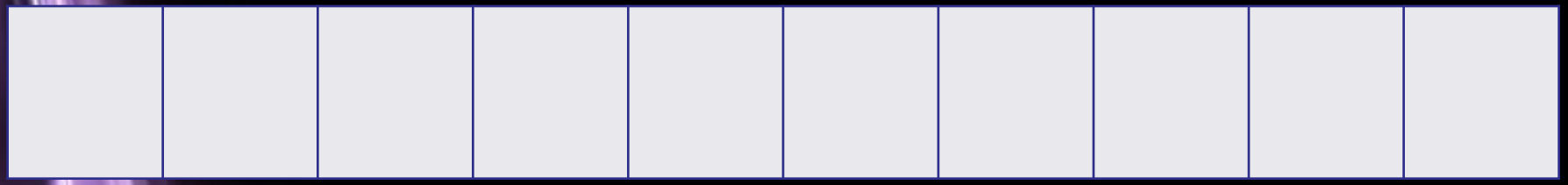

1 десяток

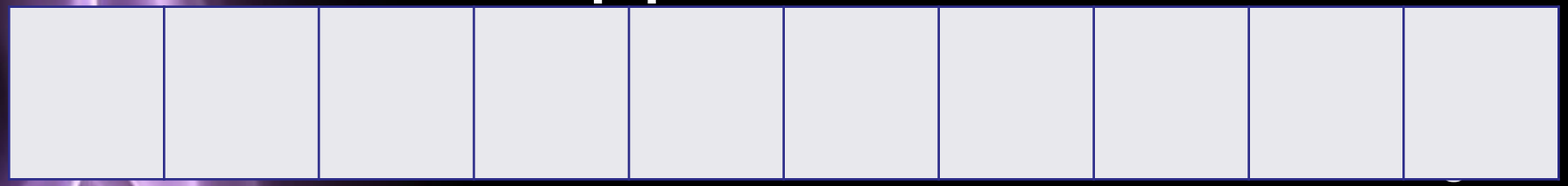

10 десятков = 100 единиц

10 десятков = 1 сотня

1									
2									
3									
4									
5									
6									
7									
8									
9									
10									

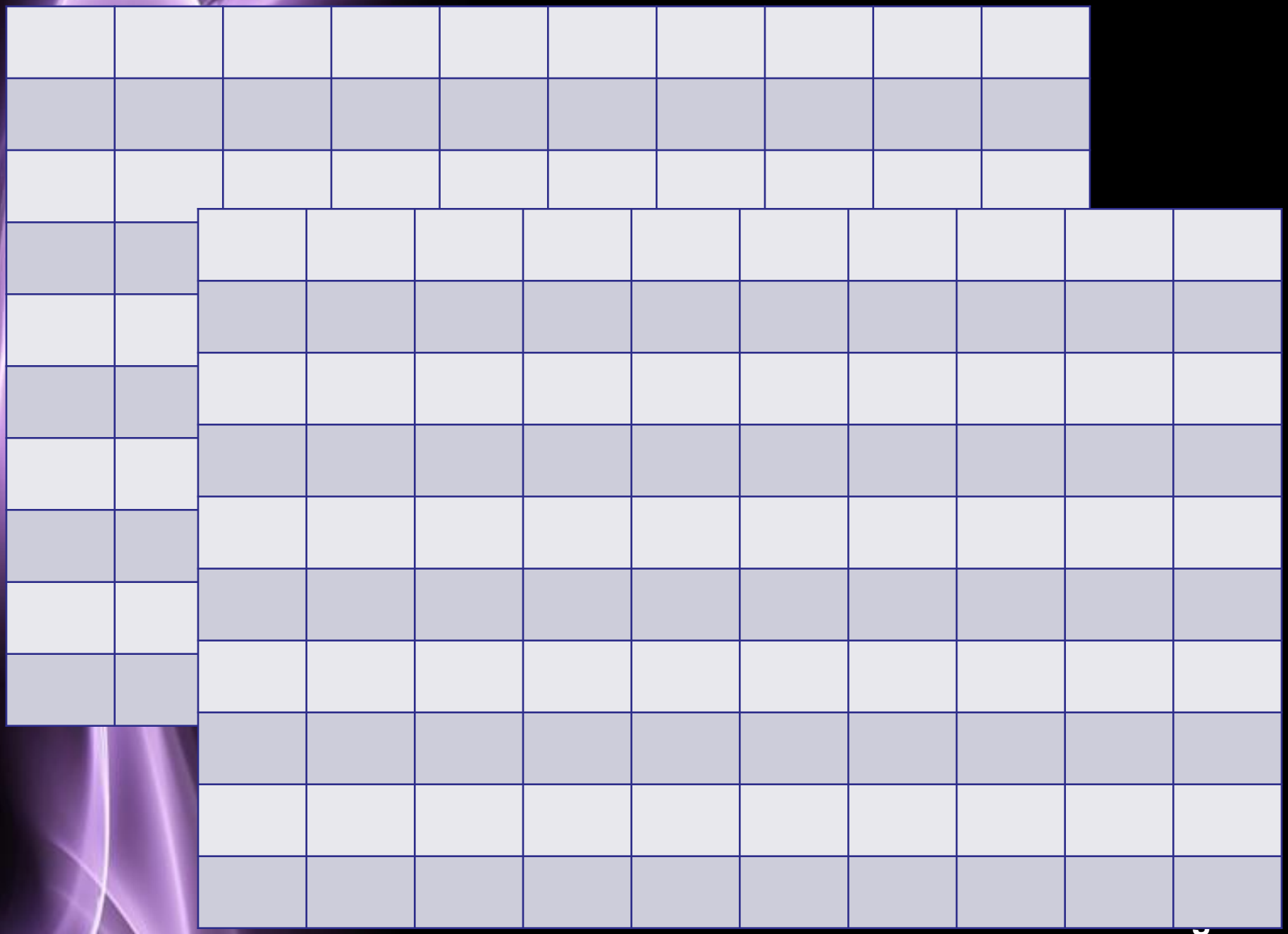

2 сотни или 200

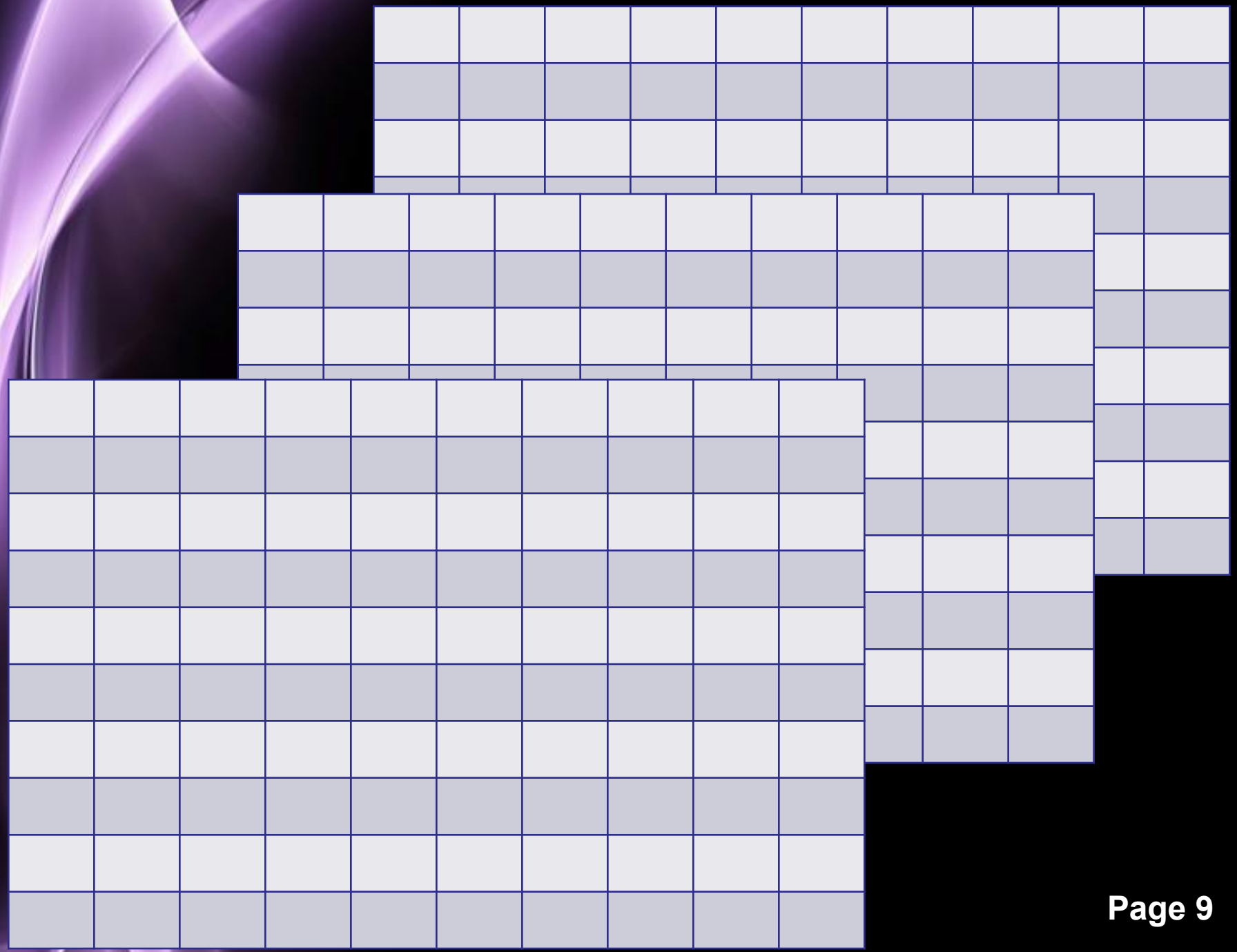

3 сотни или 300

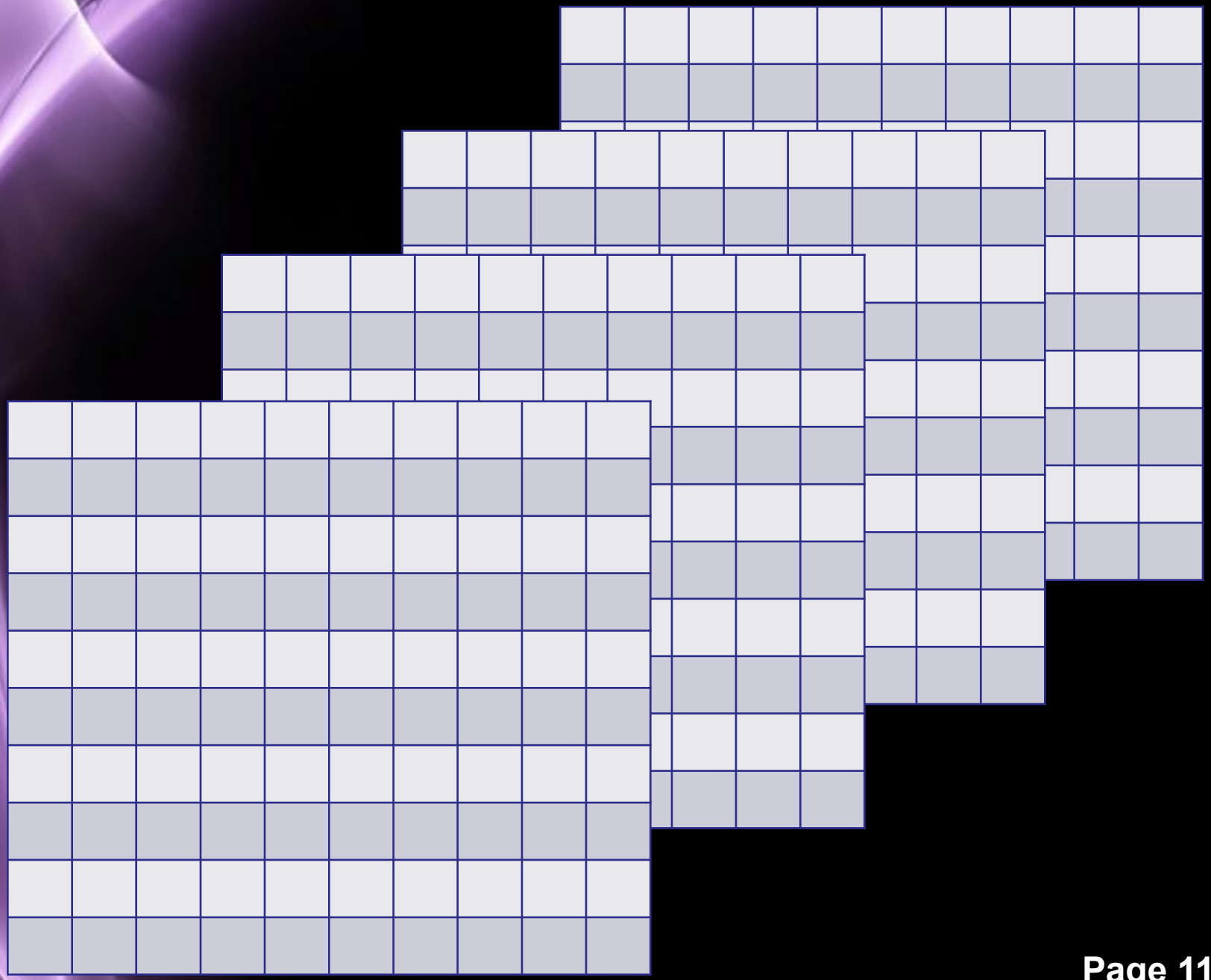

4 сотни или 400

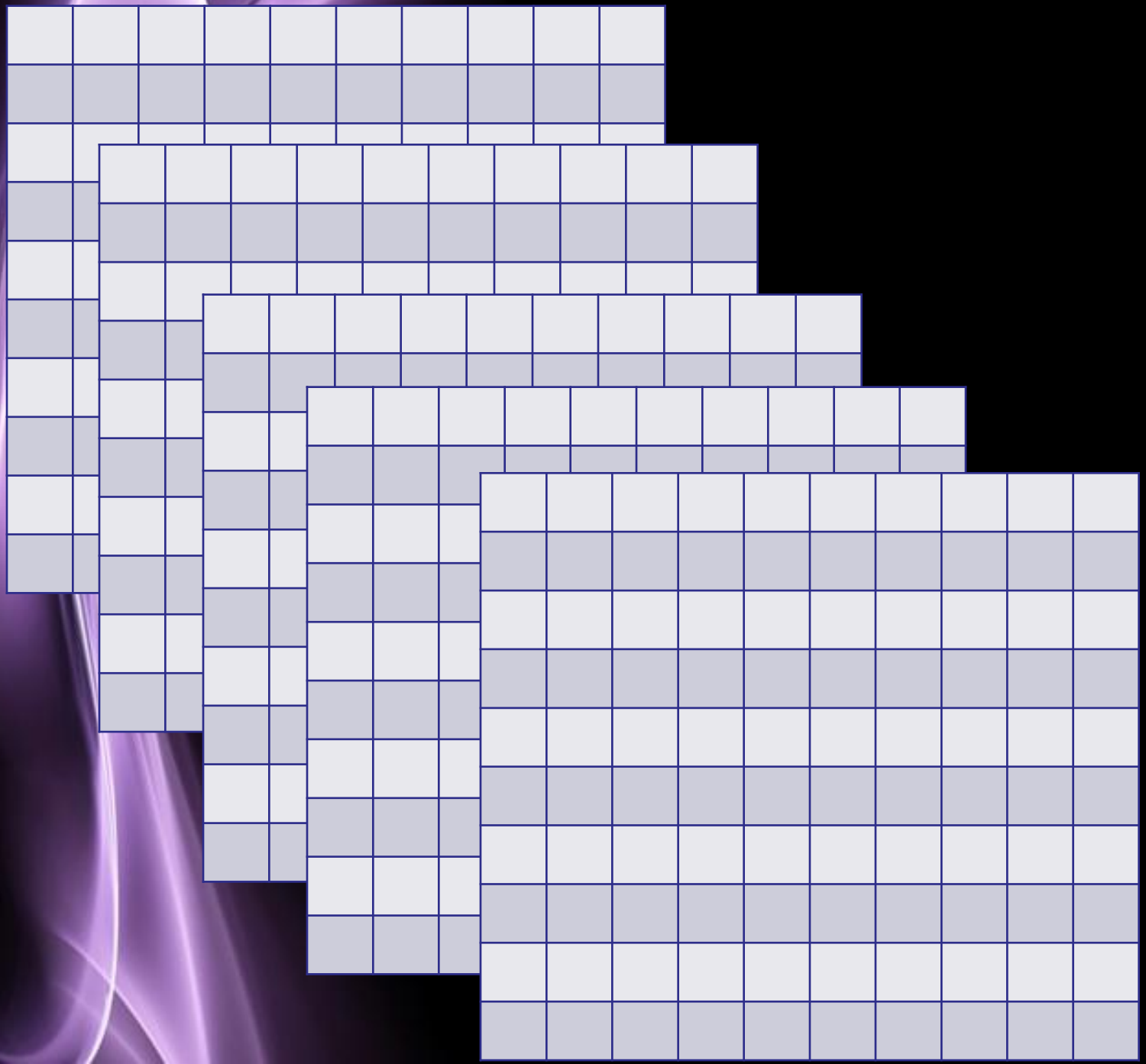

5 сотен или 500

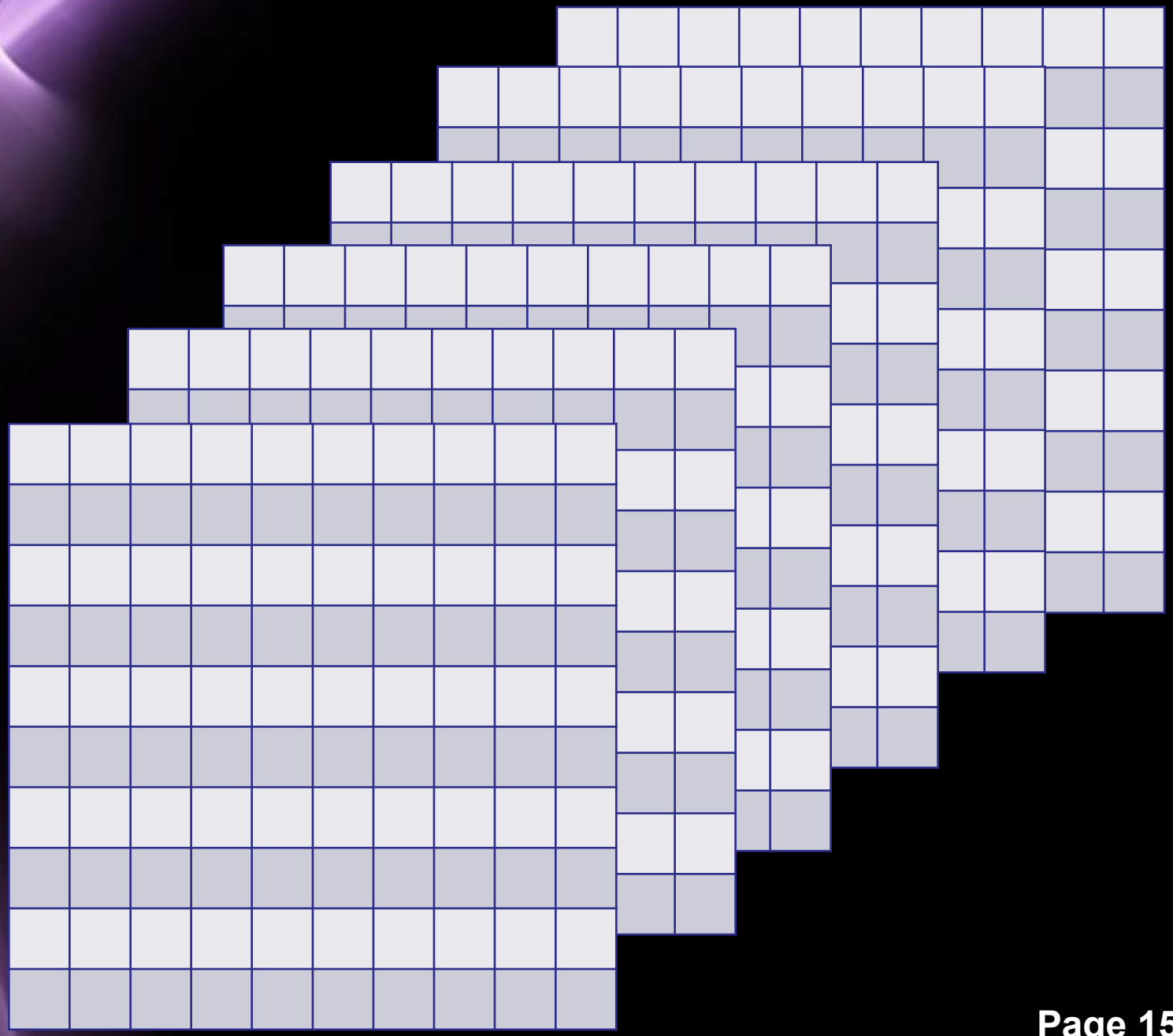

6 сотен или 600

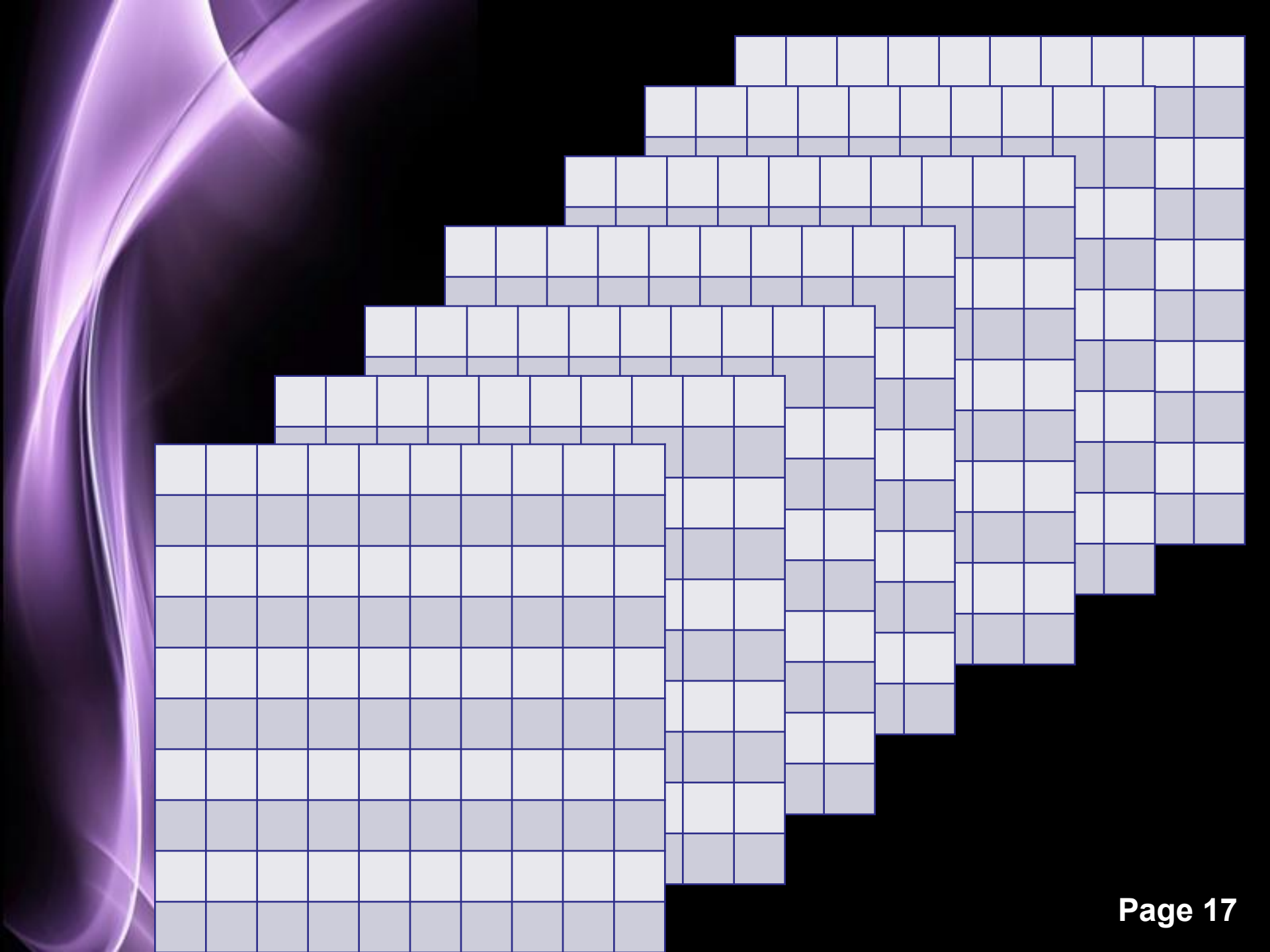

7 сотен или 700

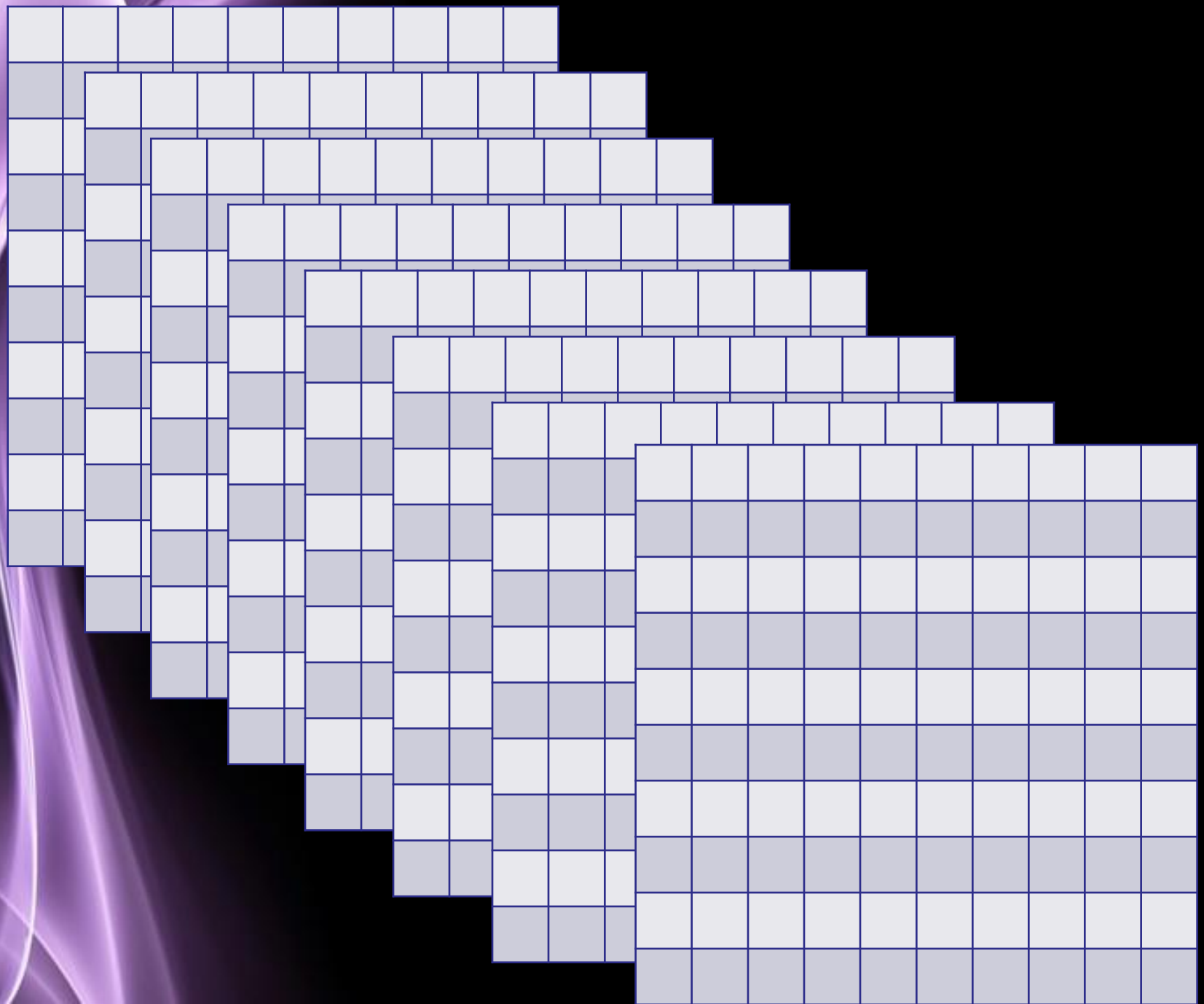

8 сотен или 800

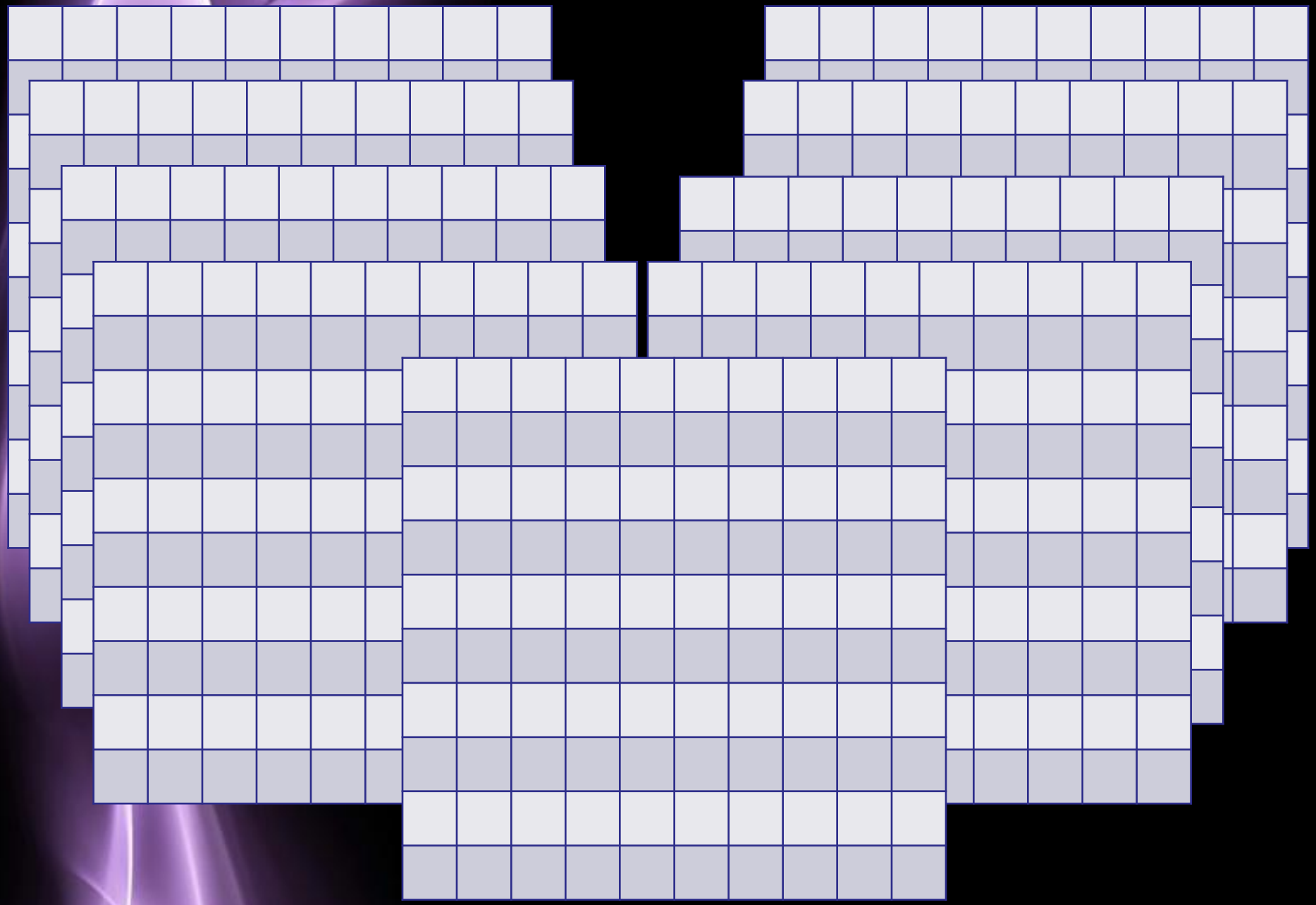

9 сотен или 900

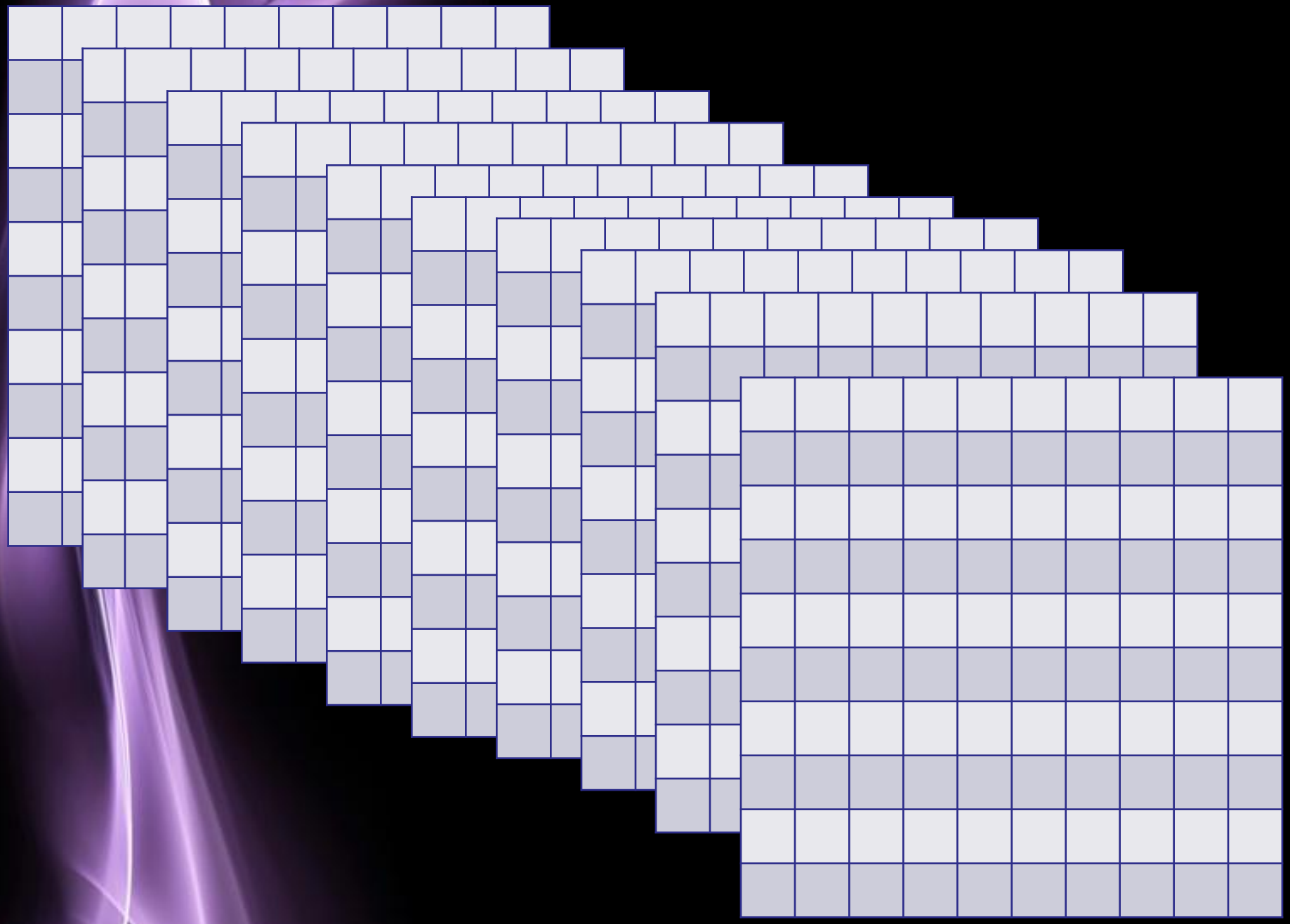

10 сотен или 1000

1 сотня – 100

2 сотни – 200

3 сотни – 300

4 сотни – 400

5 сотен – 500

6 сотен – 600

7 сотен – 700

8 сотен – 800

9 сотен – 900

10 сотен - 1000

В 1 десятке – 10 единиц,

В 1 сотне – 10 десятков,

В 1 сотне - 100 единиц,

В 1 тысяче – 10 сотен,

В 1 тысяче – 100 десятков,

В 1 тысяче – 1000 единиц

Посчитаем по порядку

100	**200**	300	400	500	600	700	800	900	**1000**

Посчитаем в обратном порядке

1000	900	800	700	600	500	400	300	200	100

Классная работа

Тысяча

Напишите цифрами

Сто, триста, восемьсот, тысяча, шестьсот, двести, девятьсот, четыреста, пятьсот, семьсот

Проверяем

100, 300, 800, 1000, 600,

200,900, 400, 500, 700.

Повторим

Однозначные числа – от 1 до 9
Двузначные числа – от 10 до 99
Трехзначные числа – от 100 до 999
Четырехзначное число - 1000

1. Запишите самое маленькое двузначное число.
2. Запишите самое большое трехзначное число
3. Запишите самое маленькое однозначное число
4. Запишите самое большое двузначное число
5.

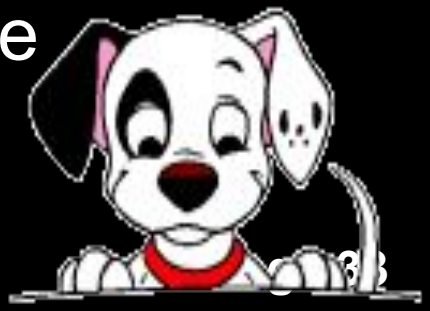

Запишите самое маленькое трехзначное число

Проверяем

10, 999, 1, 99, 100.

Прочитайте числа

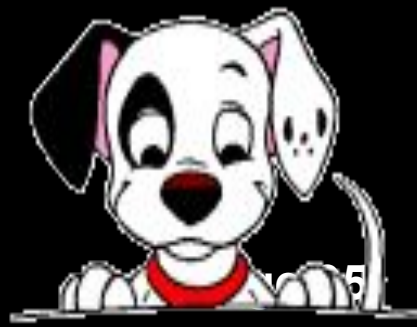

3, 30, 300, 5, 50, 500, 7, 700,70,
2, 20, 200, 90, 900, 9, 1, 10, 100,
8, 80, 800, 4, 400, 40, 6, 60, 600,

Сколько сотен в числах:

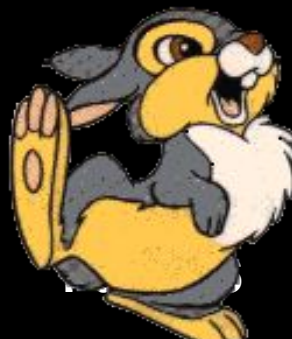

300 - 3 сотни

900 - 9 сотен

500 - 5 сотен

800 - 8 сотен

200 - 2 сотни

600 - 6 сотен

100 - 1 сотня

Посчитаем десятками

10, 20, …, …, …, …, …, …, …, 100.

300,310,320,…,…,…,…,…,…,…,400

520, 530, …, …, …, …, …, …, …

Запиши «соседей»

49, 50, 51

99, 100, 101

398, 399, 400

499, 500, 501

787, 788, 789

Домашнее задание