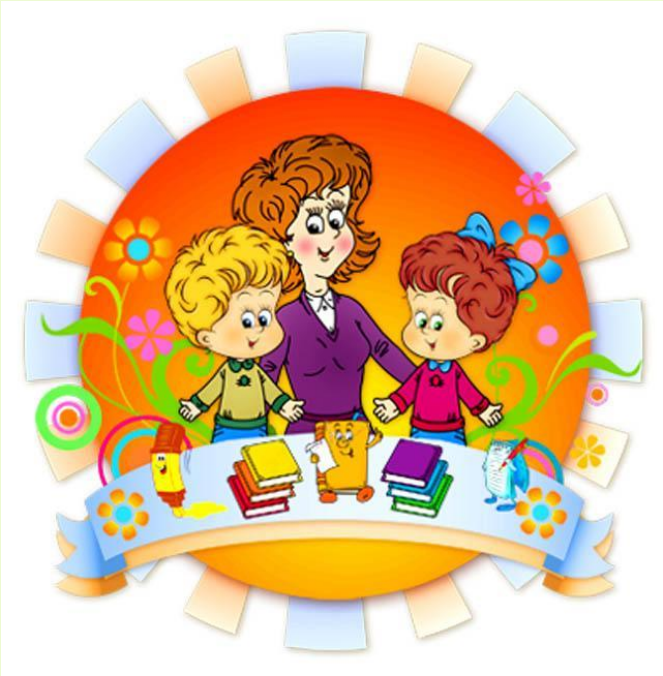

Учим детей мыслить, играя

Презентация мастер-класса старшего воспитателя МБДОУ д/с№1 г.Кропоткина Калиянц Л.С.

Главная цель дошкольной подготовки детей и системы обучения:

Всестороннее развитие ребенка

Единственный правильный путь, ведущий к ускорению познания, состоит в **применении методов обучения, способствующих ускорению интеллектуального развития**. Обучение дошкольников, основанное на использовании **специальных обучающих игр,** относятся к таким методам.

Обучающие игры с элементами информатики и моделирования:

- «Логические блоки Дьенеша»

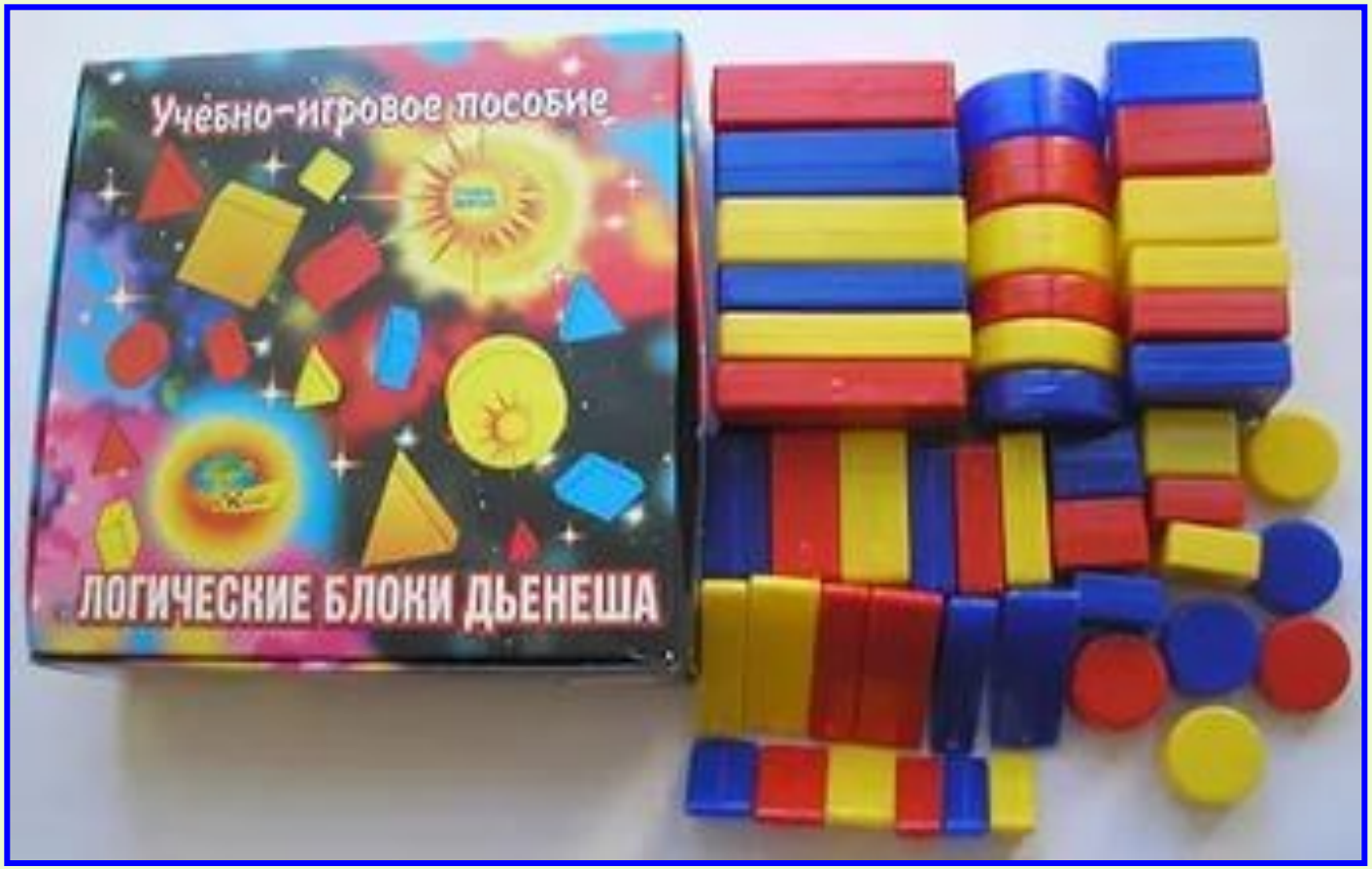

- «Палочки Кюизенера»

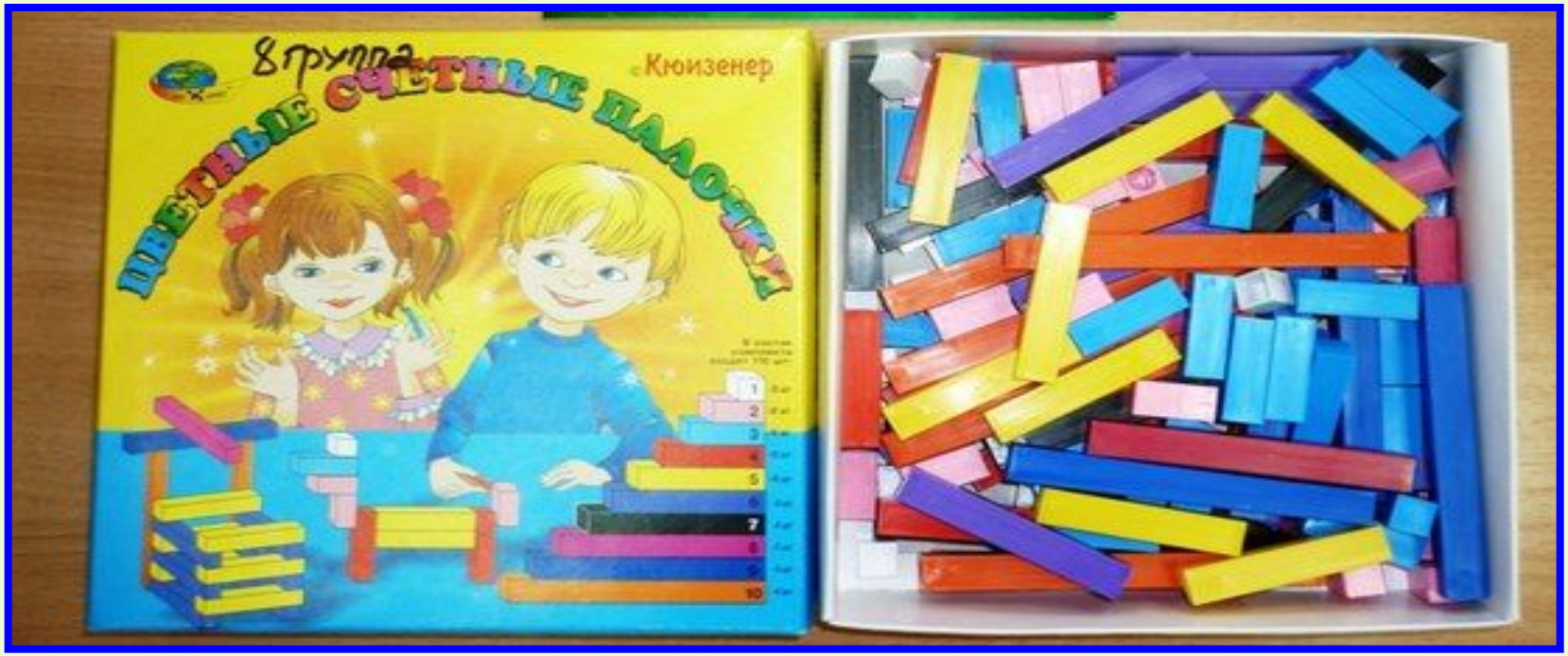

Группа игр на составление плоских или объемных изображений объектов:

- «Головоломка Пифагора»

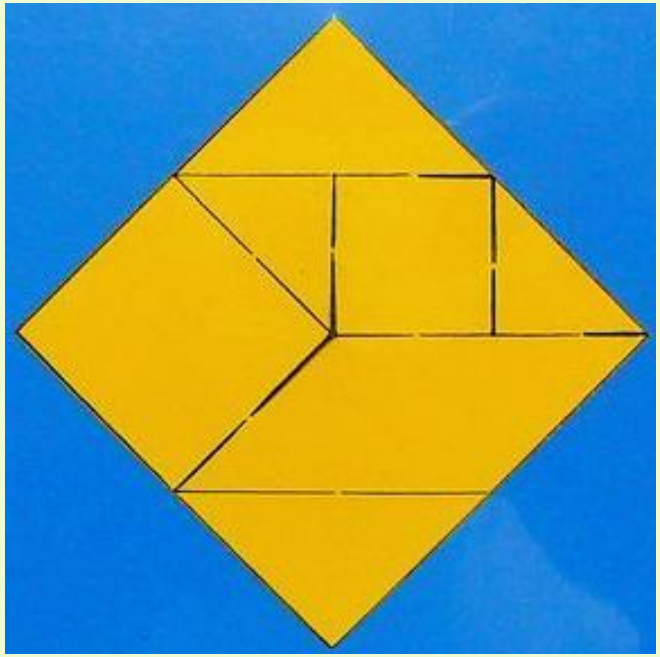

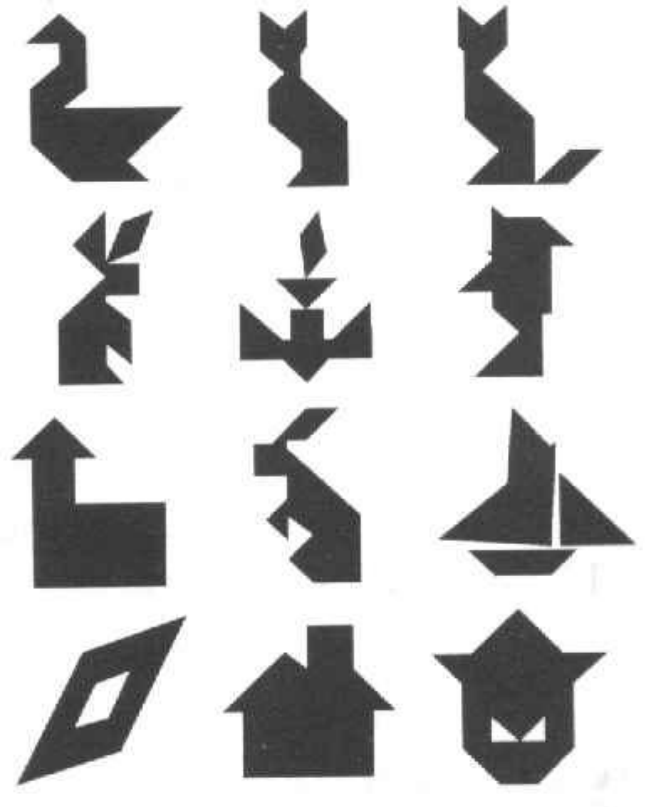

- «Пентамино»

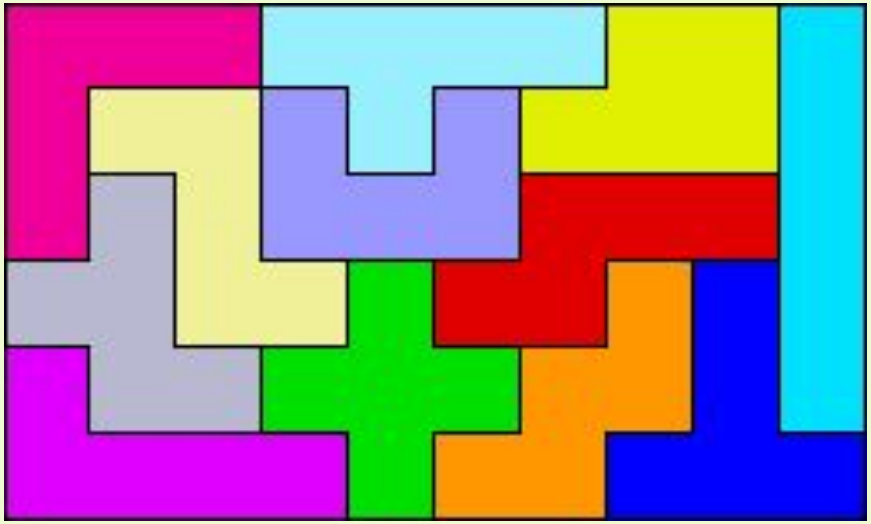

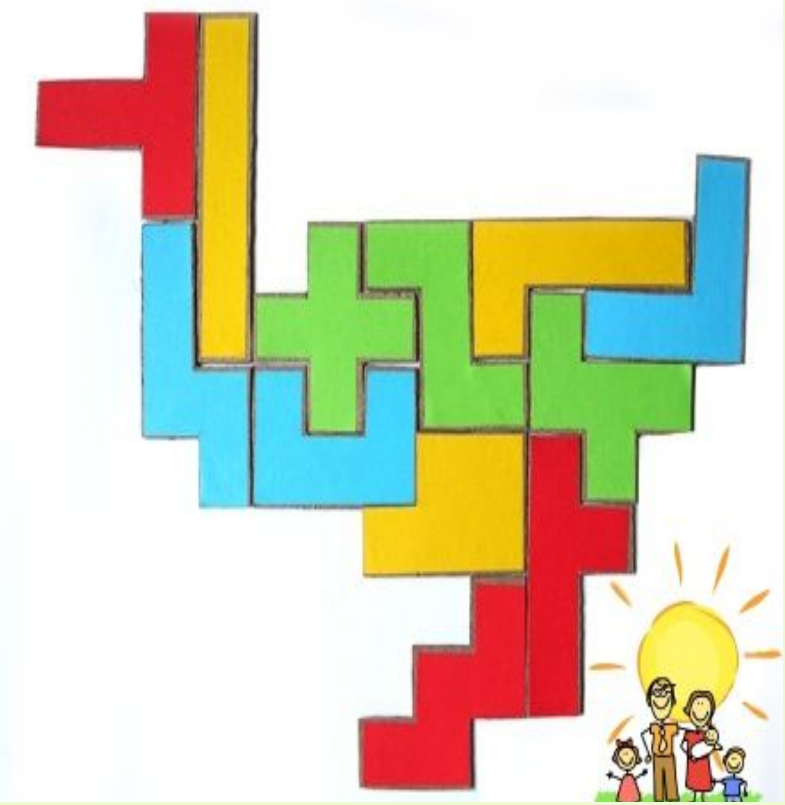

- «Кубики для всех» Б.Никитина

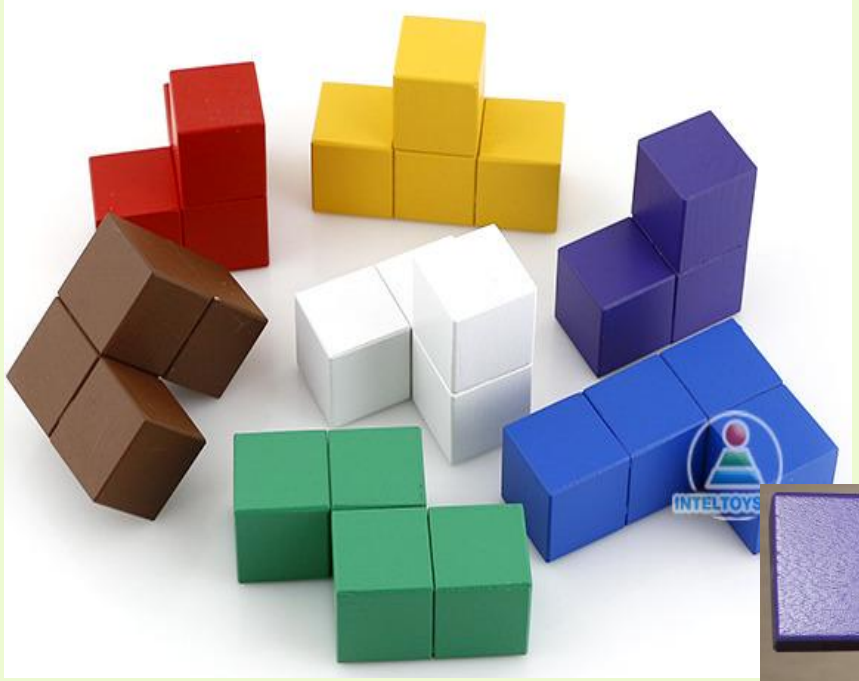

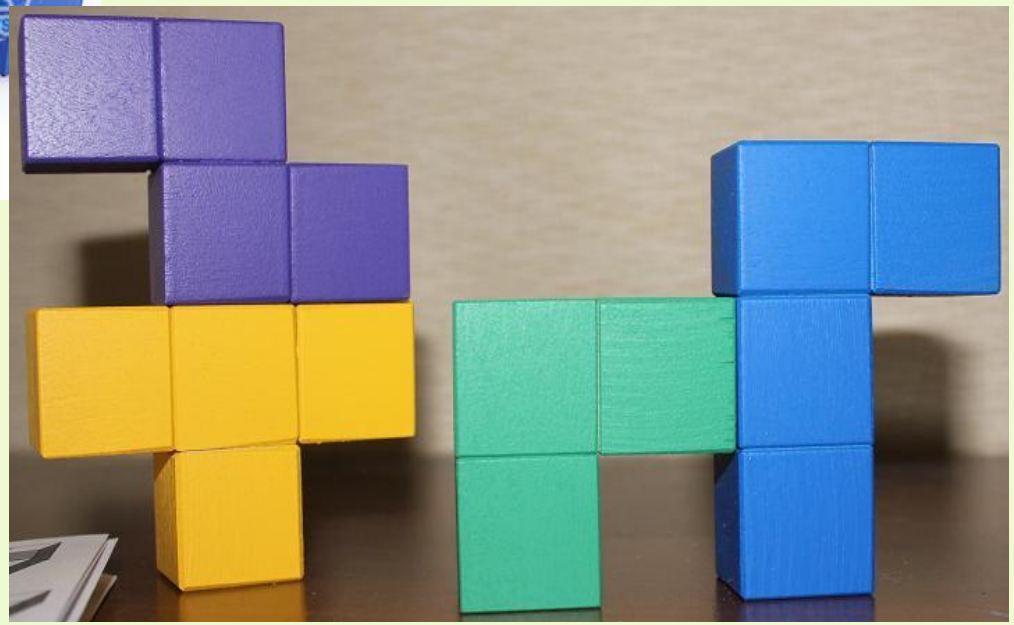

- «Уголки»

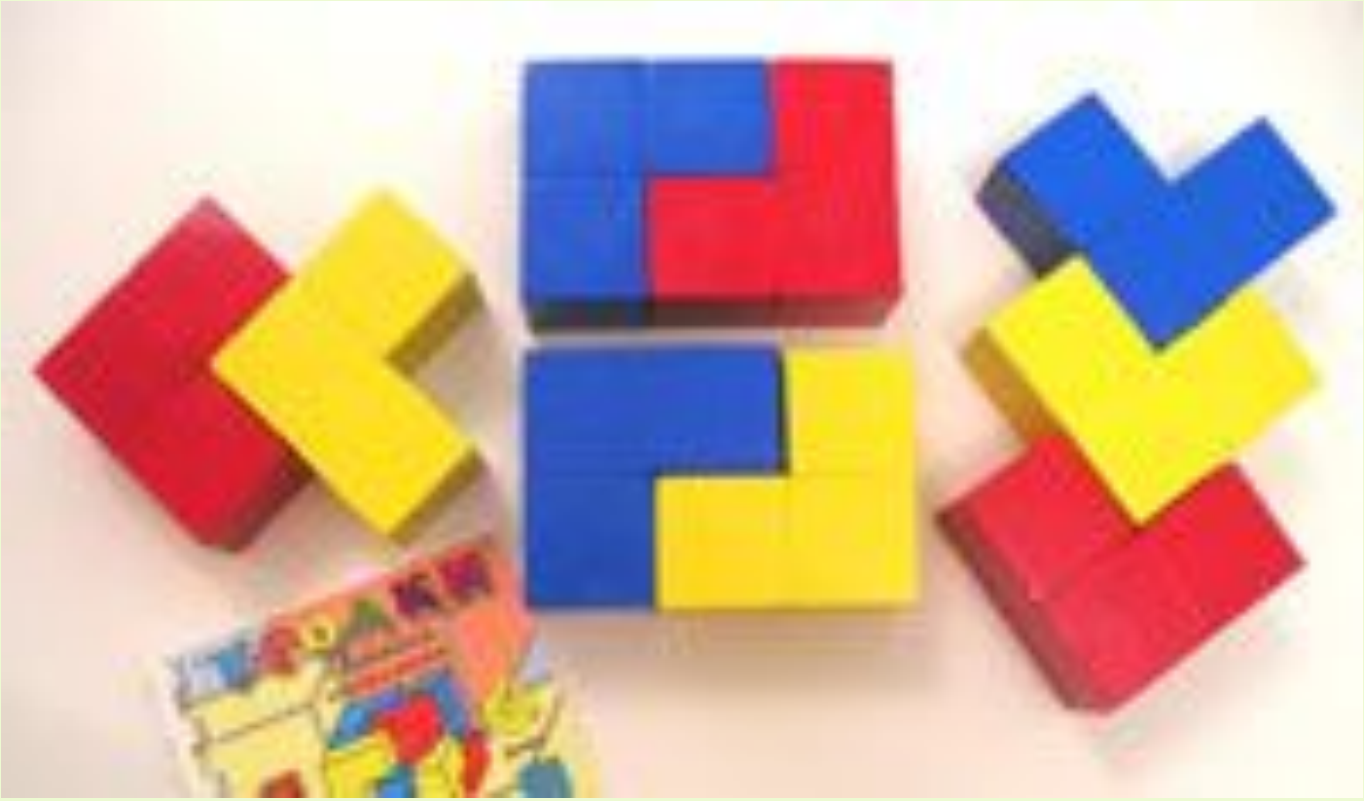

Задачи-головоломки, цель которых составить фигуры из указанного количества счетных палочек:

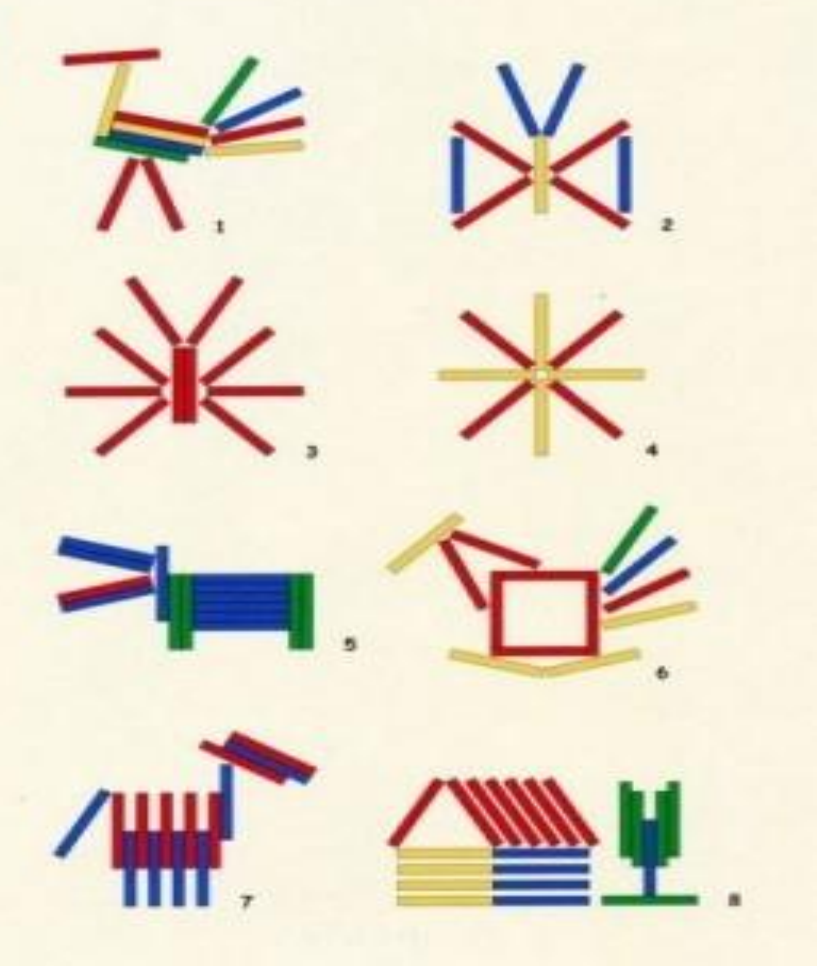

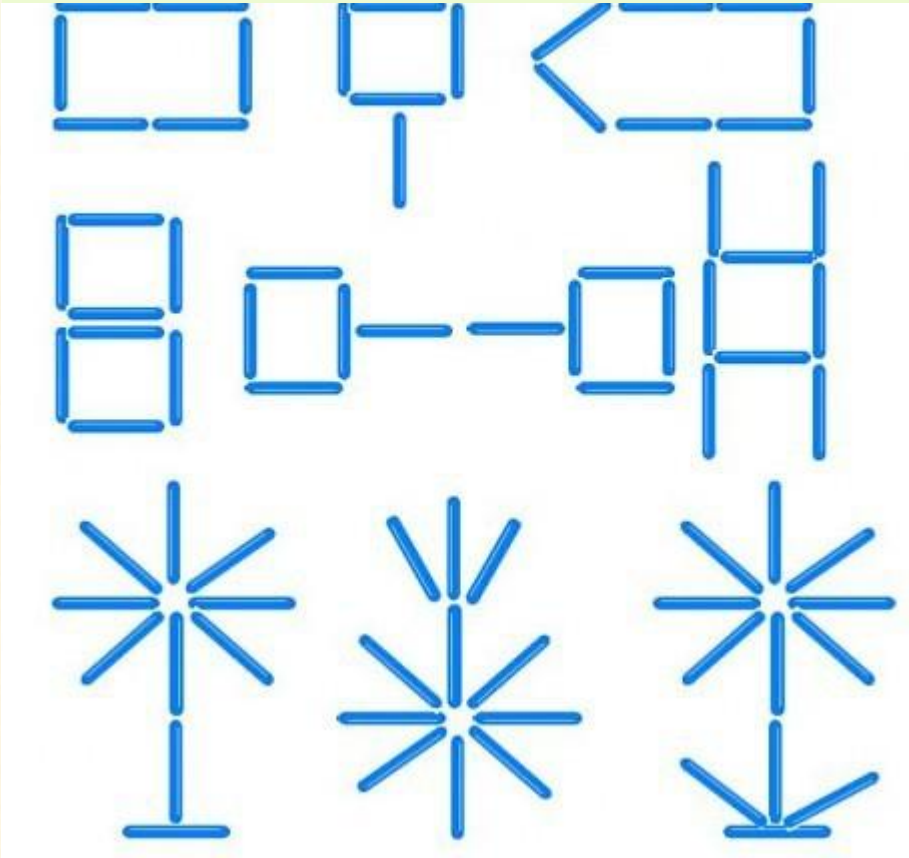

Лабиринты разных размеров и сложности

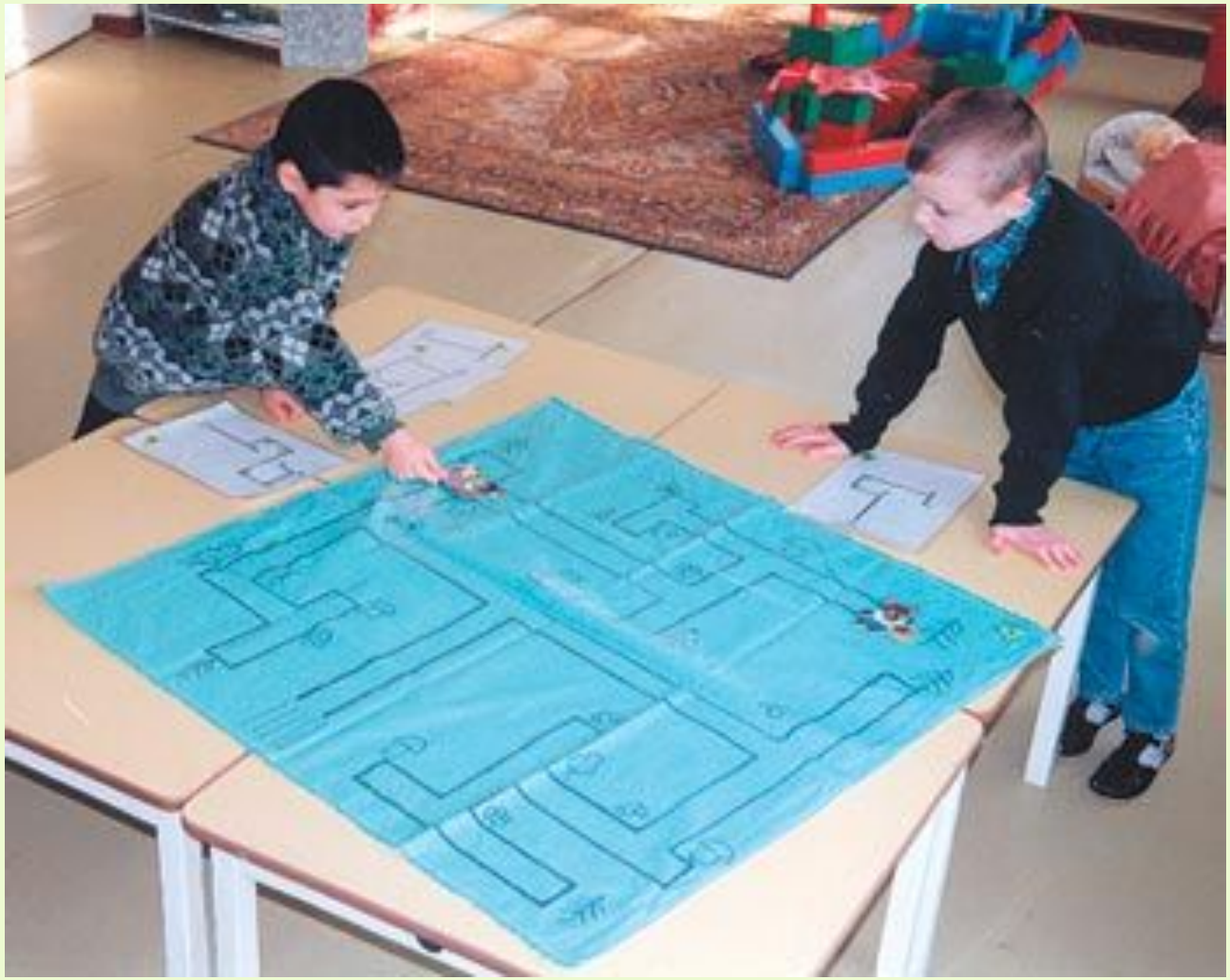

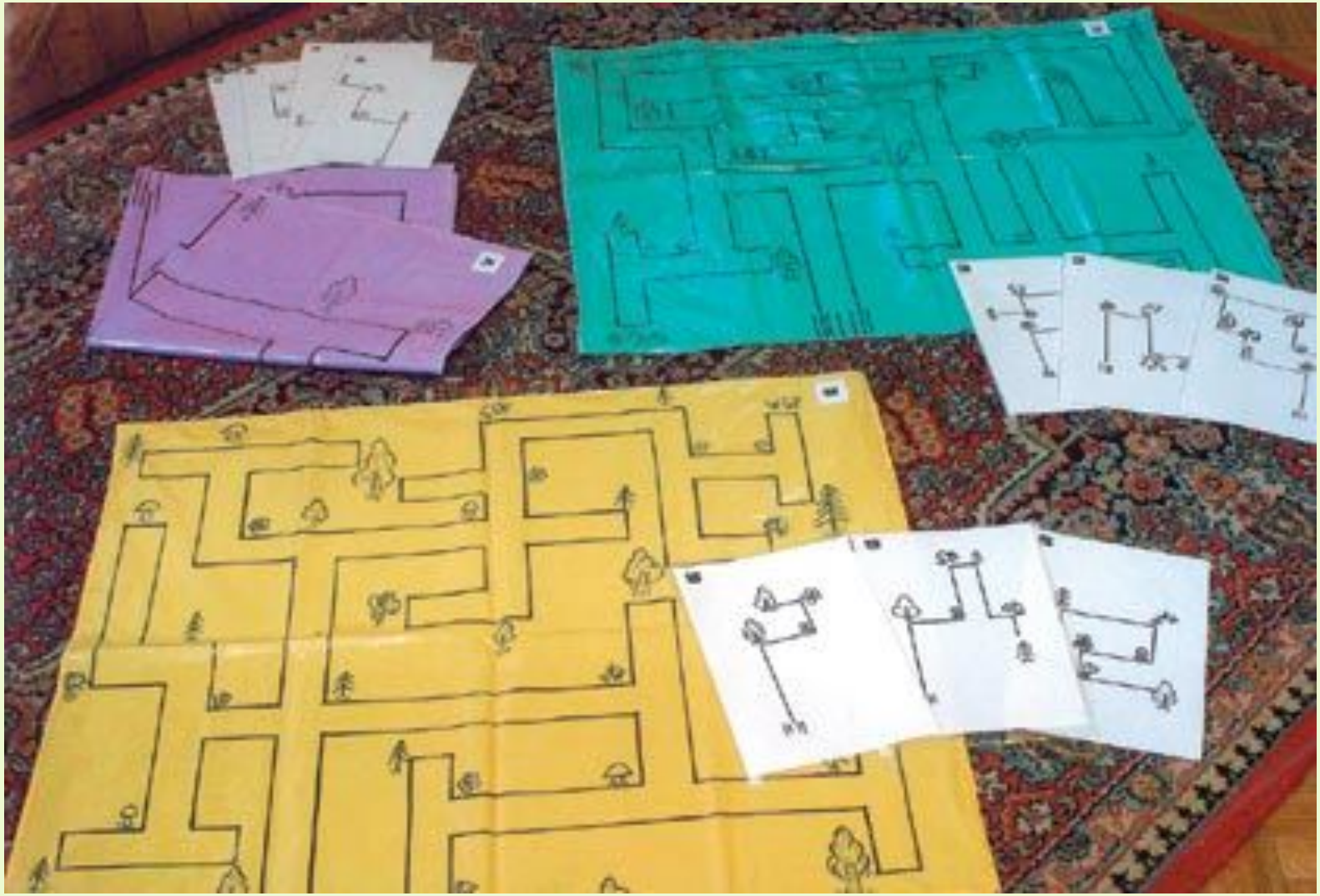

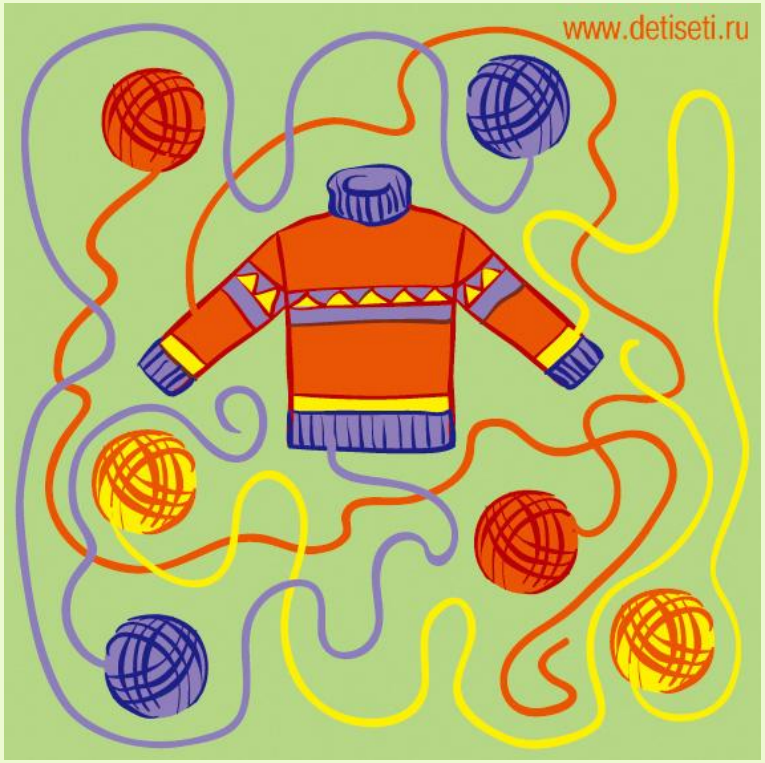
www.detiseti.ru

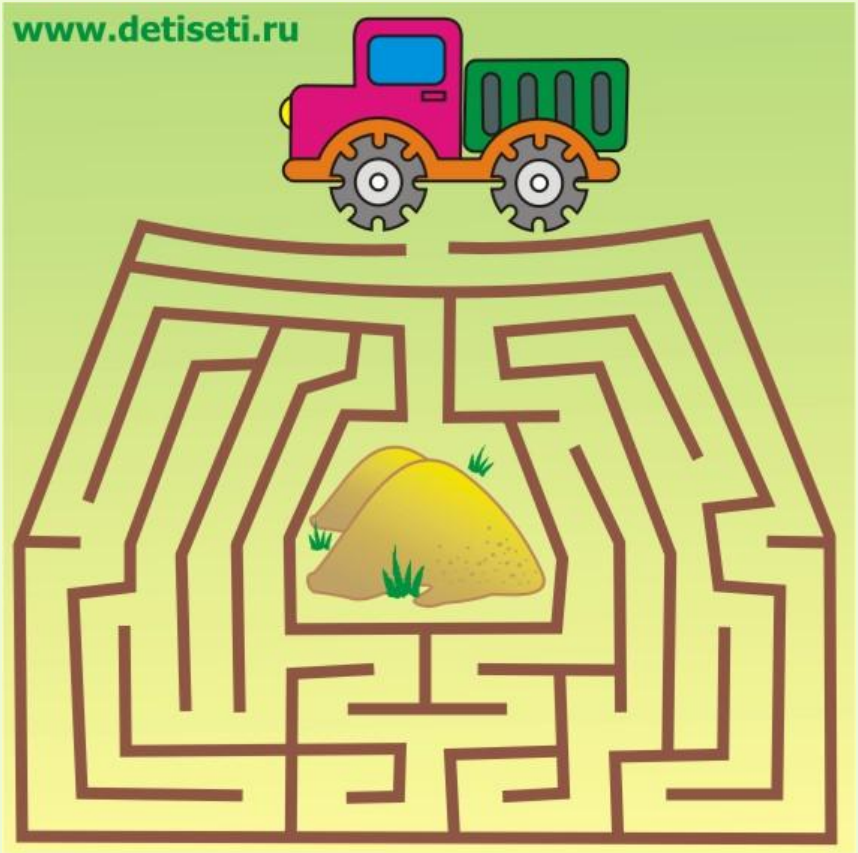
www.detiseti.ru

«Игры-соображалки»

- **Найди 2 одинаковых**

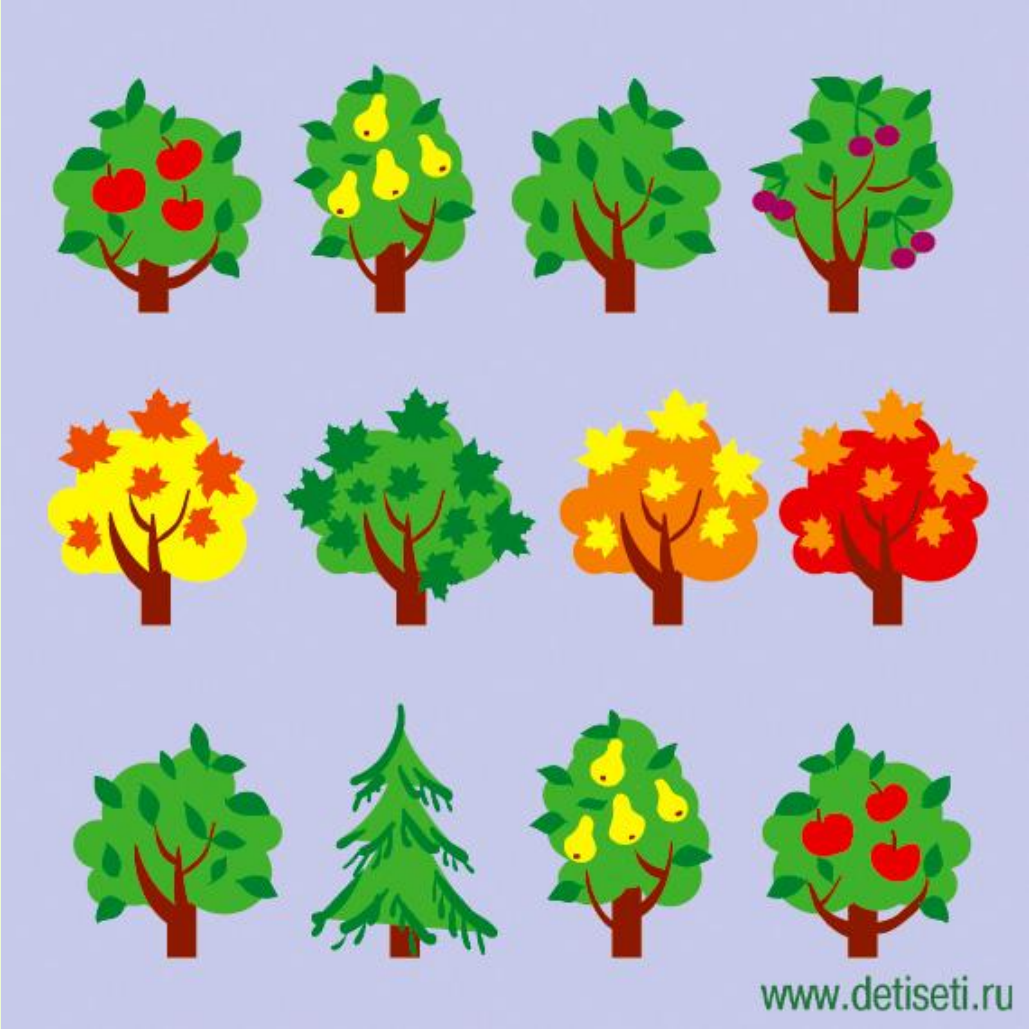

- **Продолжи ряд**

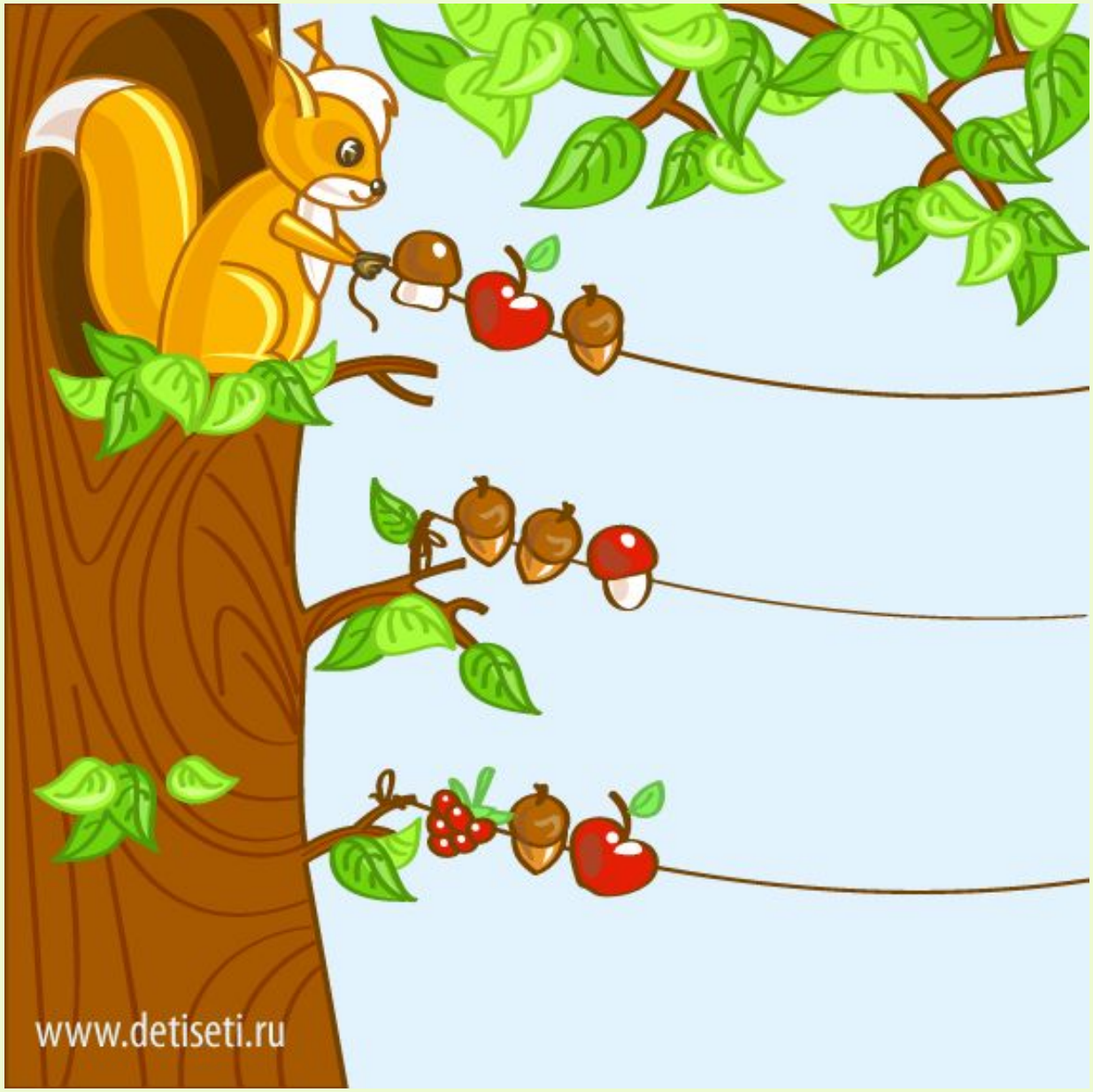

- **Найди отличия**

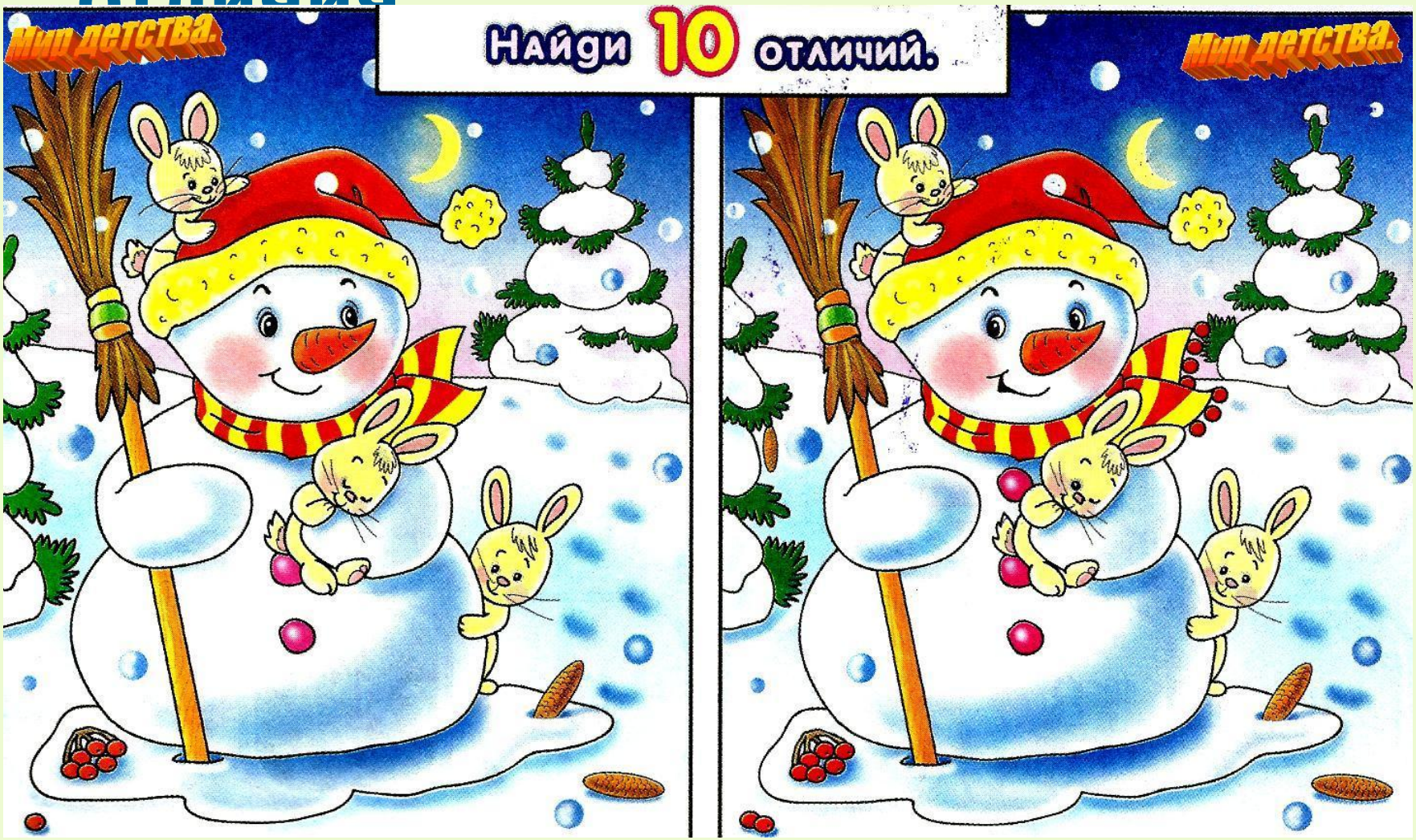

- **Найди девятое**

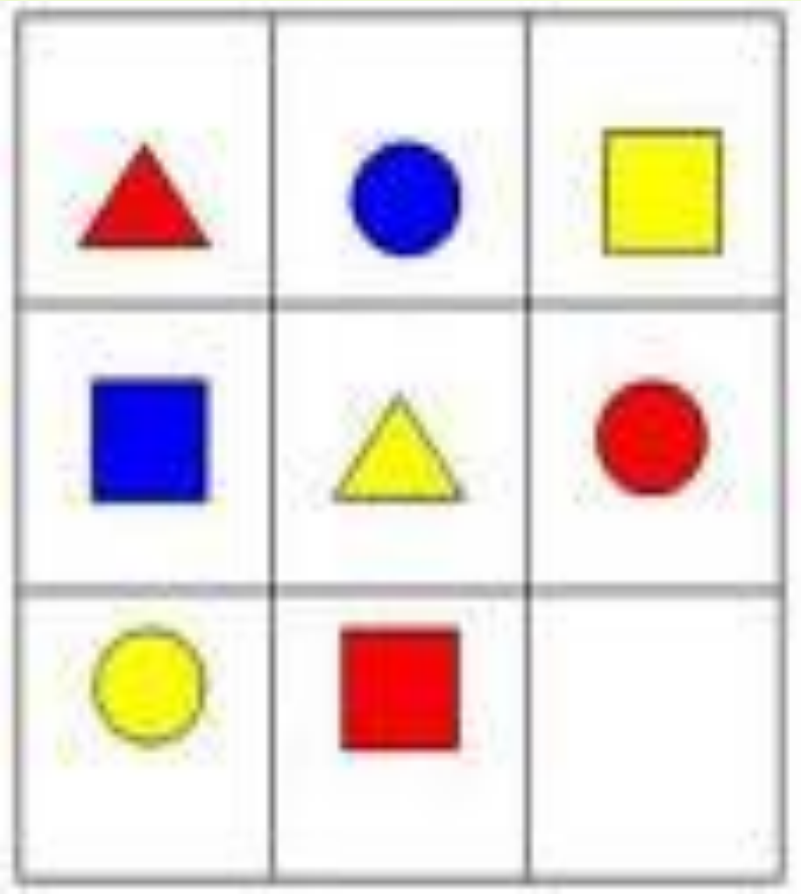

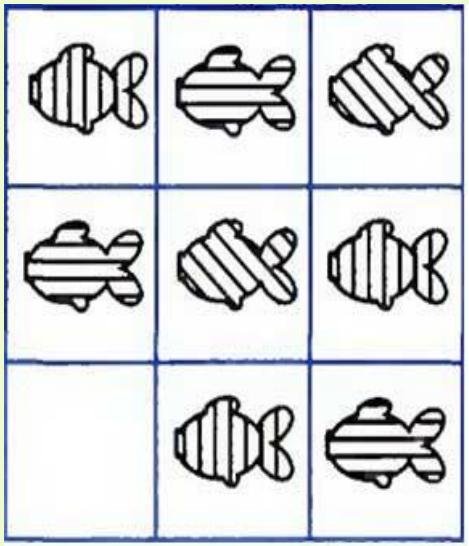

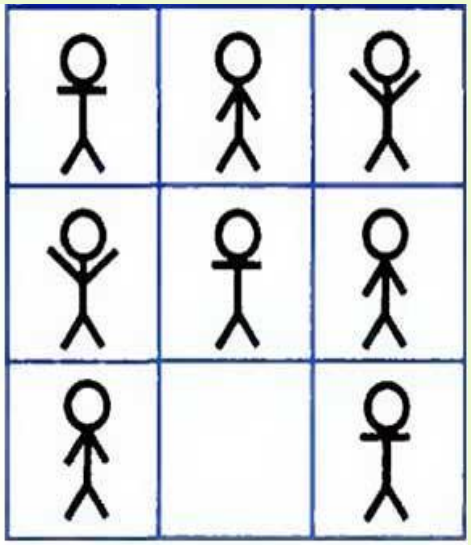

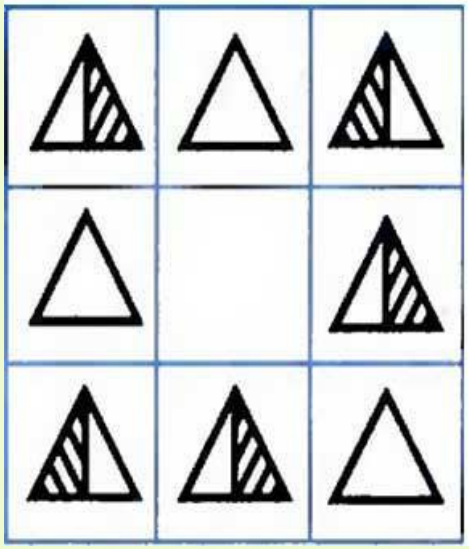

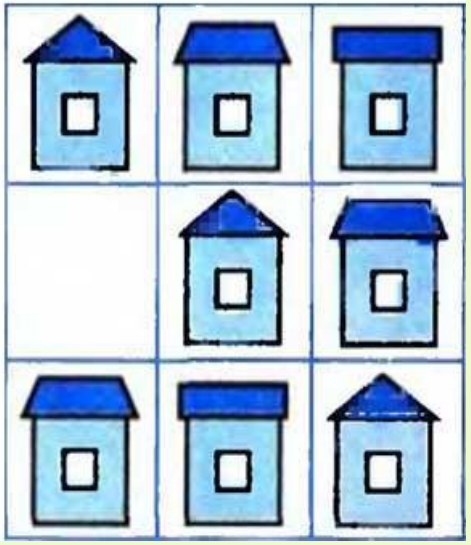

• Найди ошибку

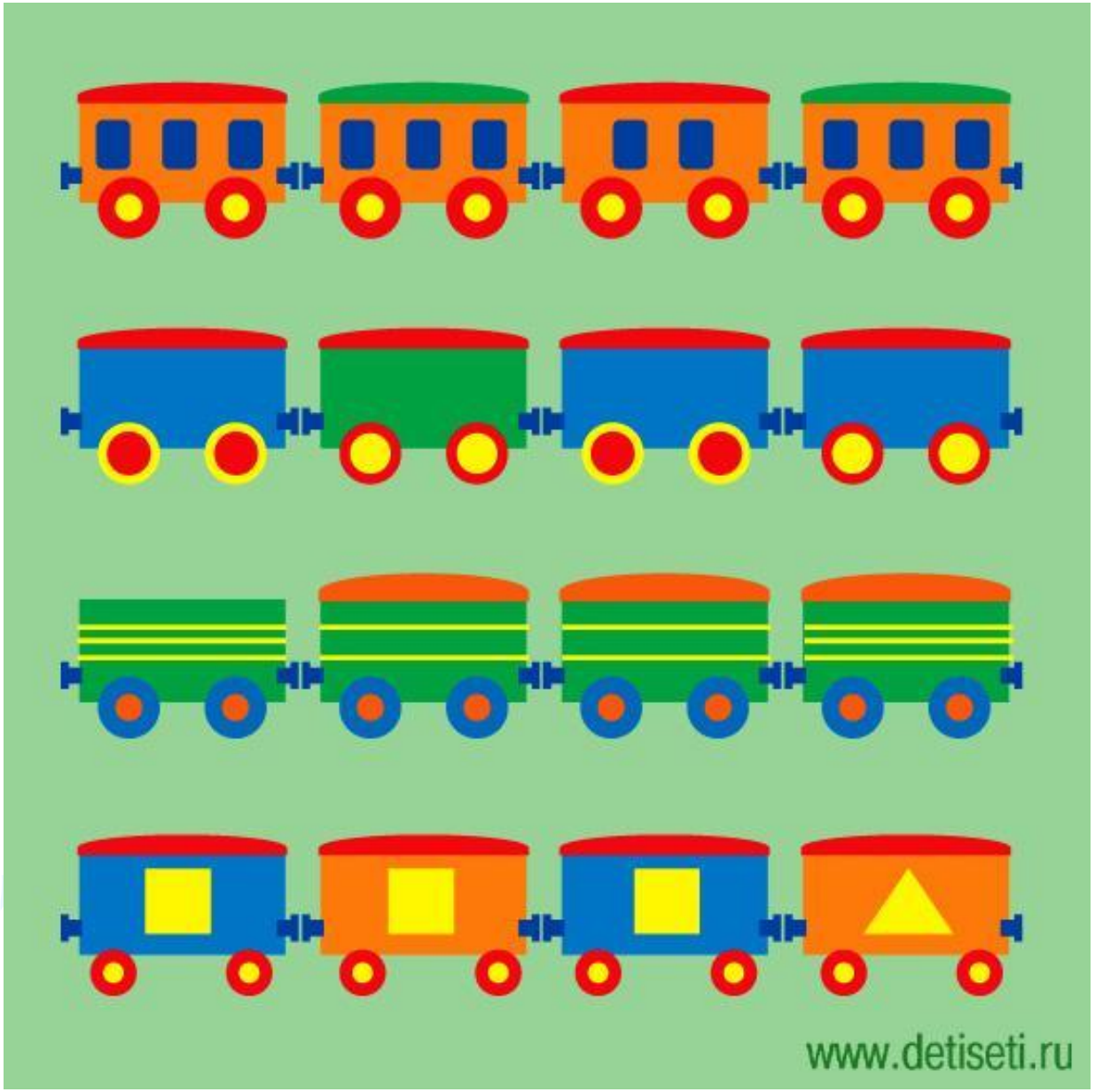

Аналогии

Из предметов, расположенных в нижнем ряду, выбери недостающий предмет для картинки верхнего ряда и дорисуй.

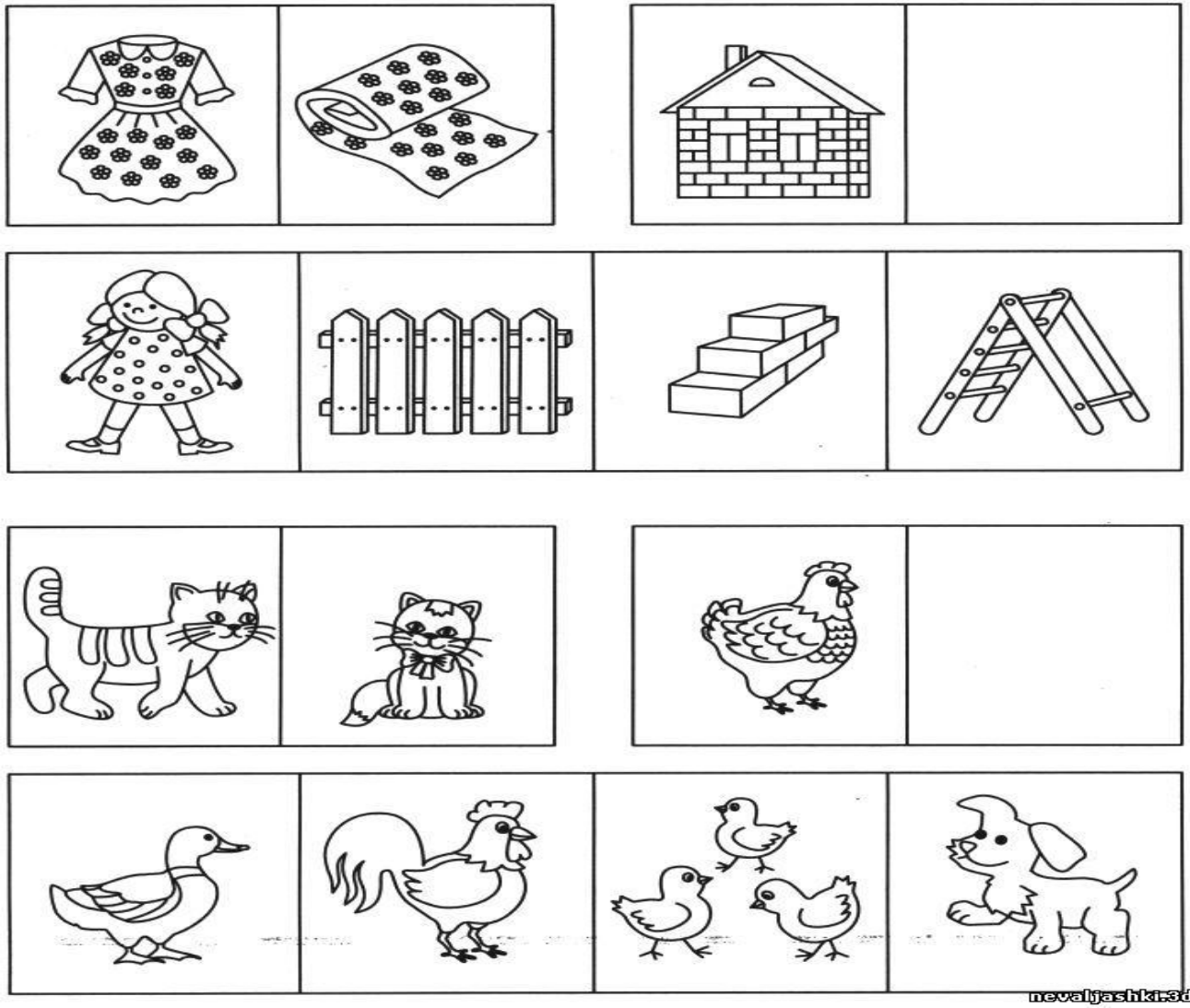

nevaljashki.3dn.ru

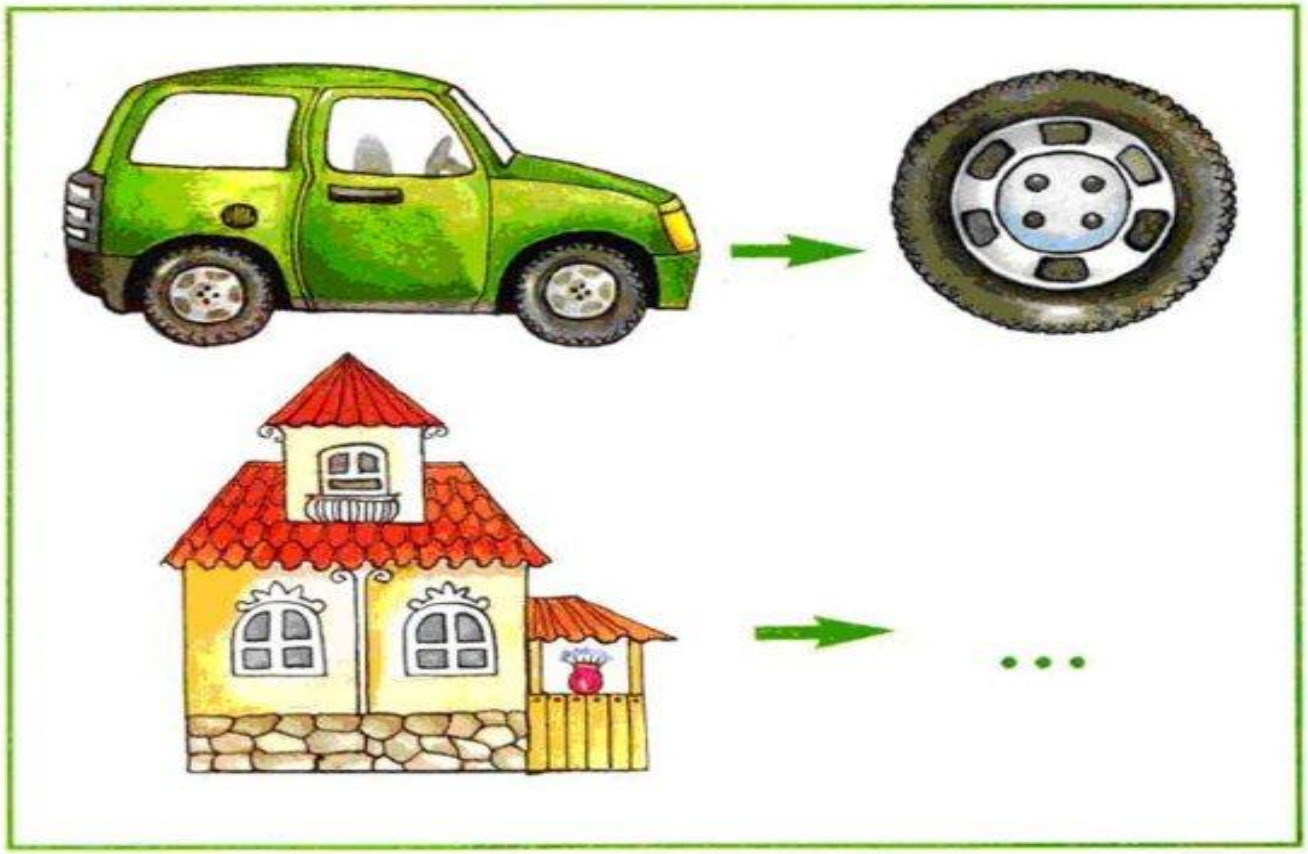

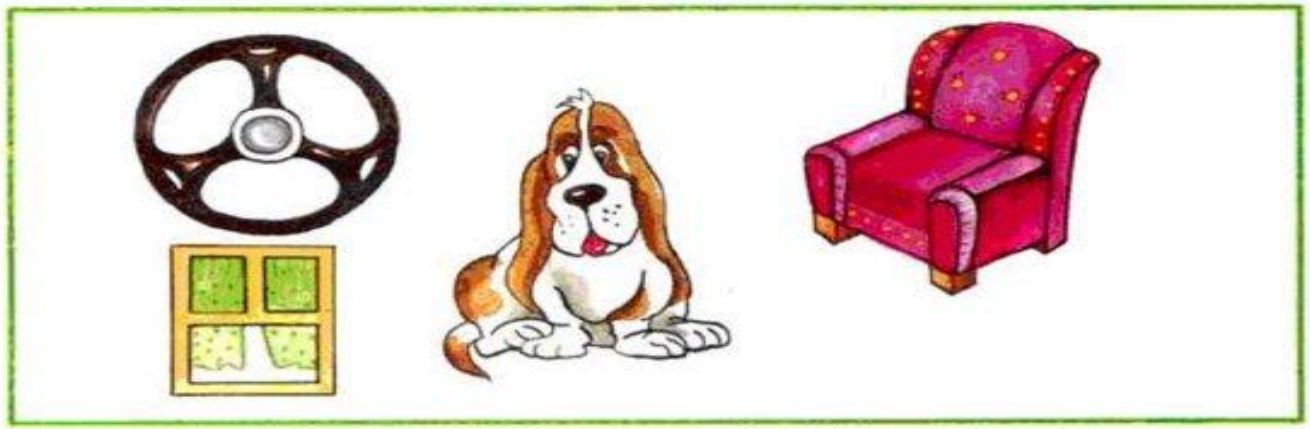

Решение «примеров»

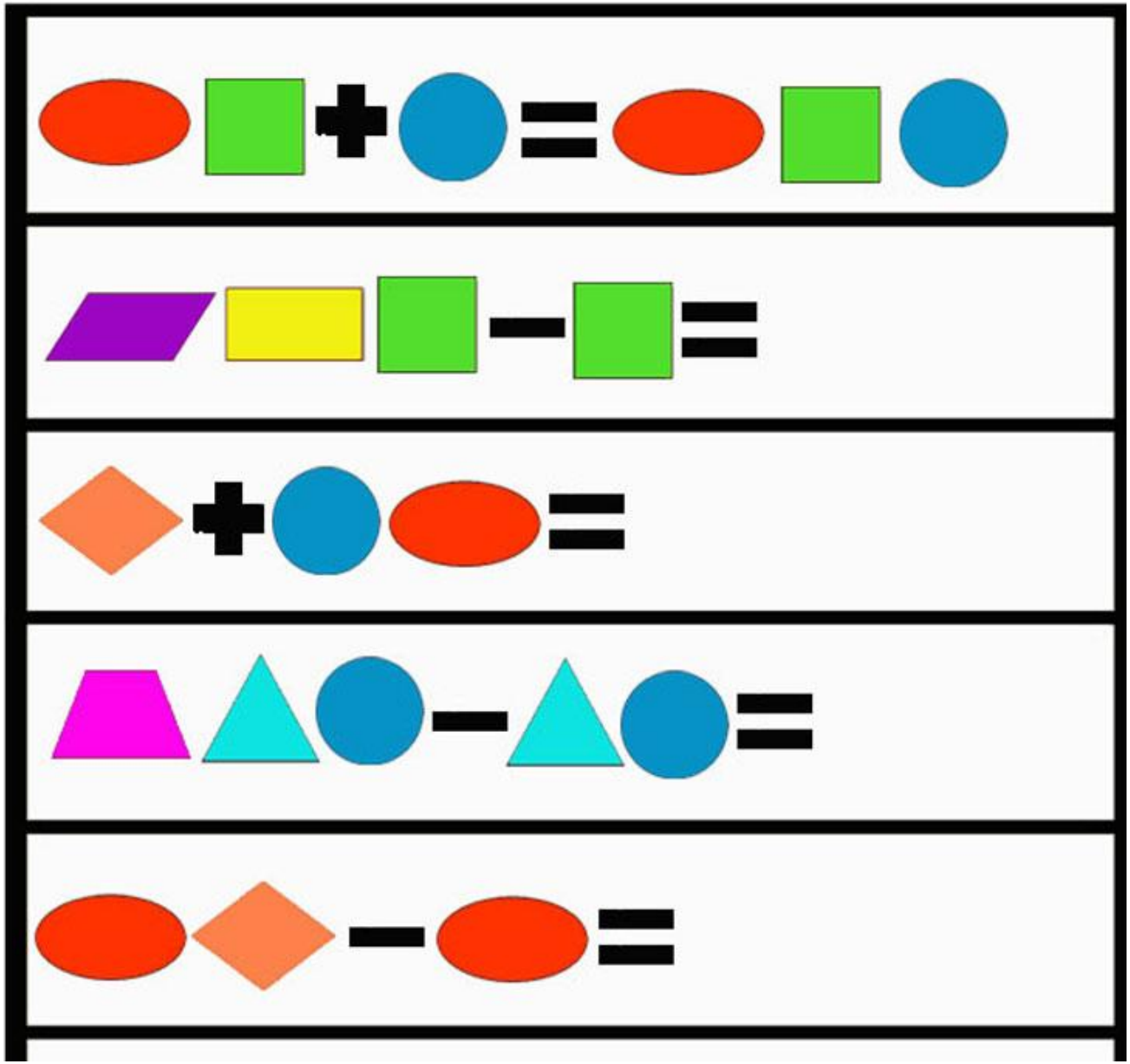

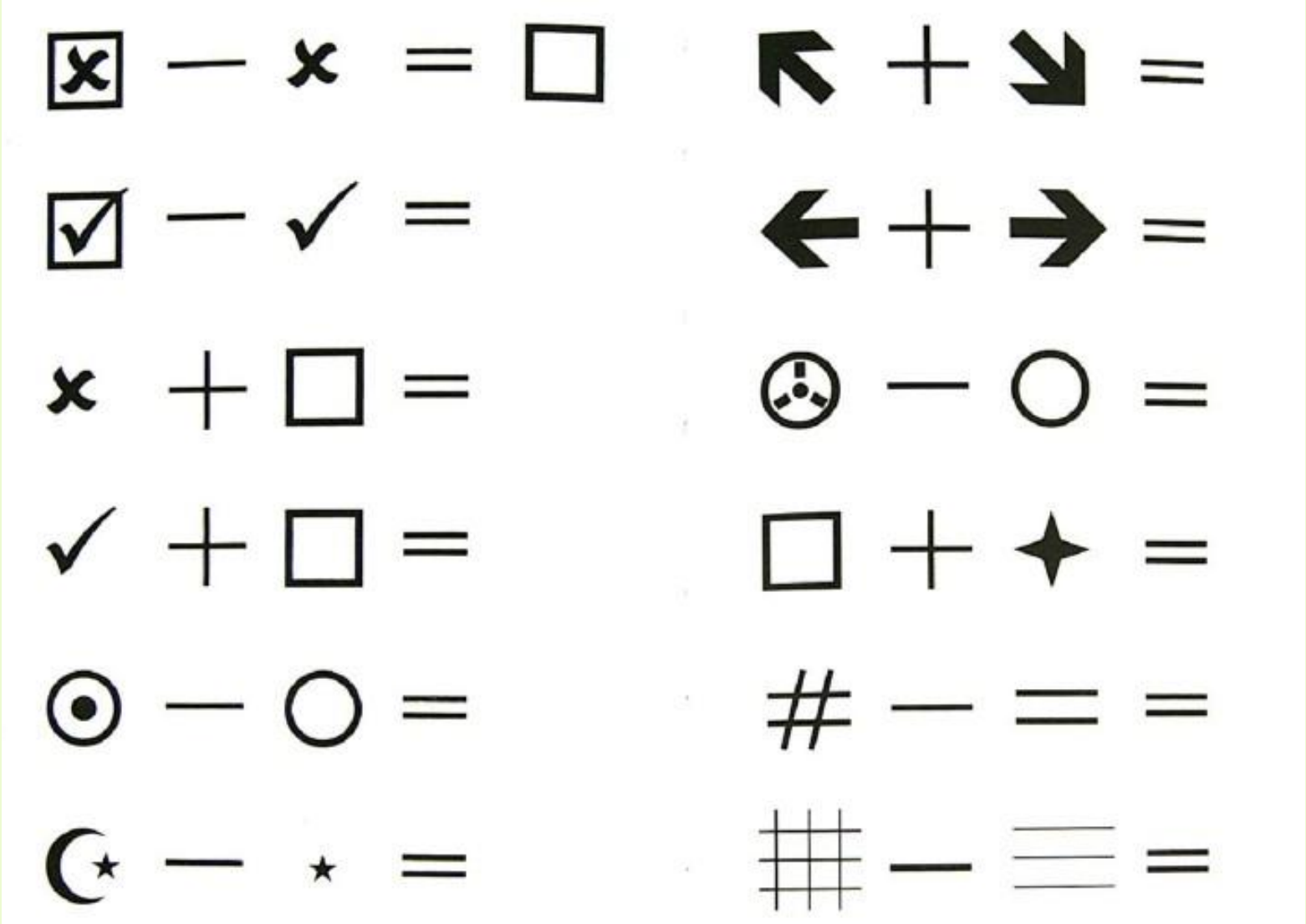

Развитие памяти

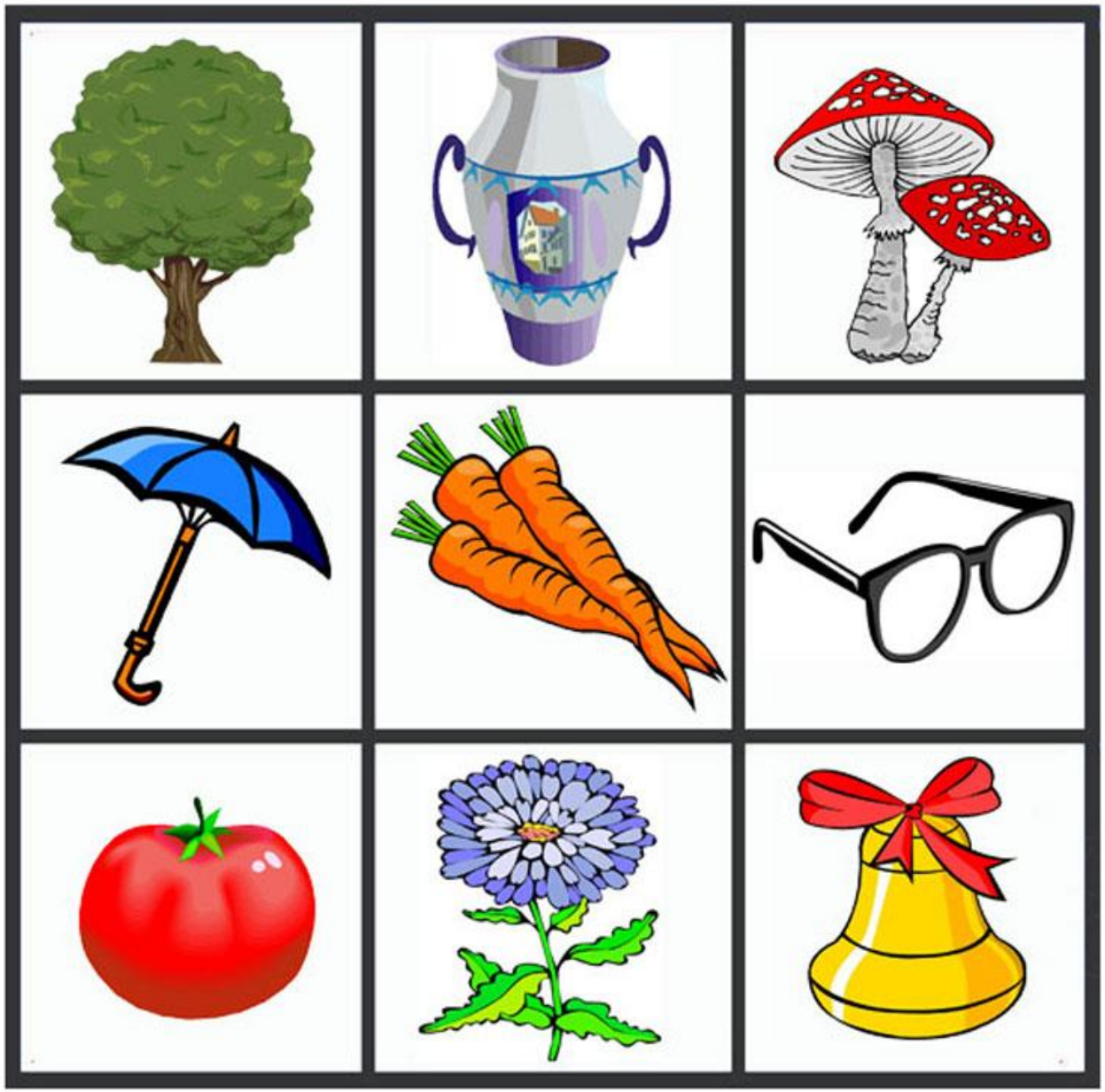

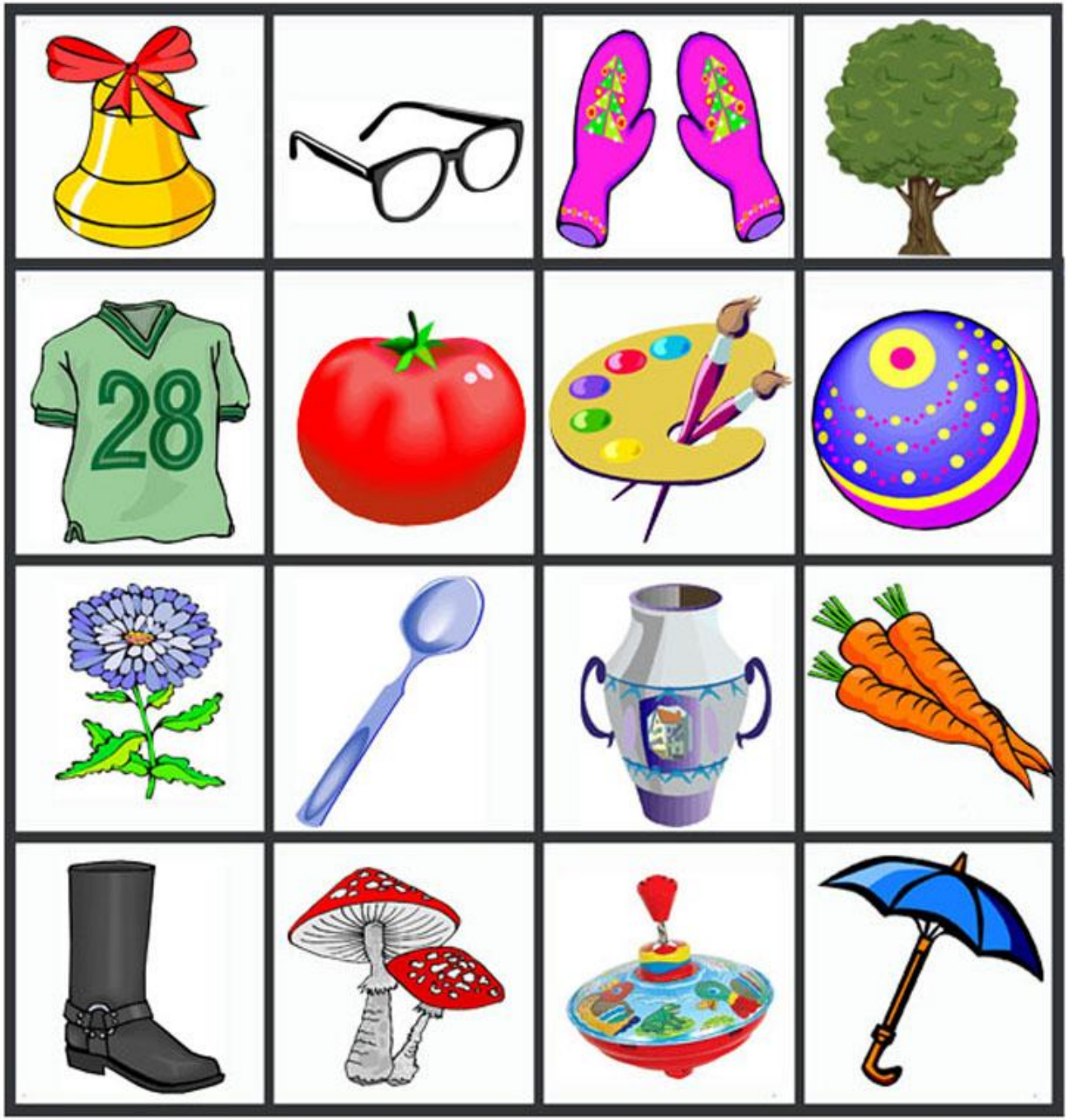
28

17 Запомни цифру и фигуру. Найди точно такую же картинку.

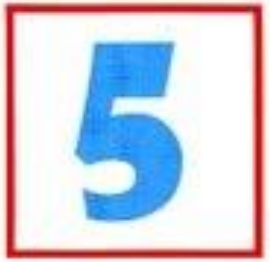

1

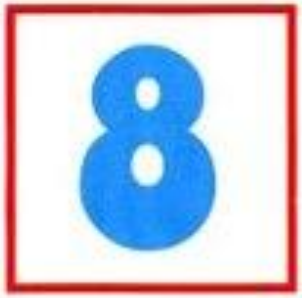

2

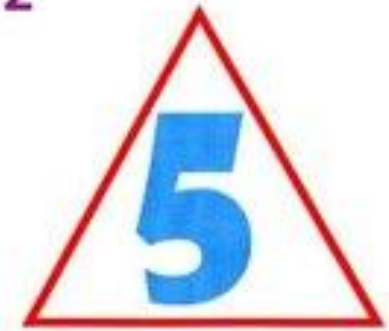

3

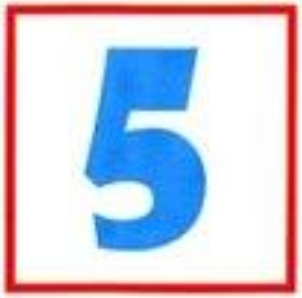

4

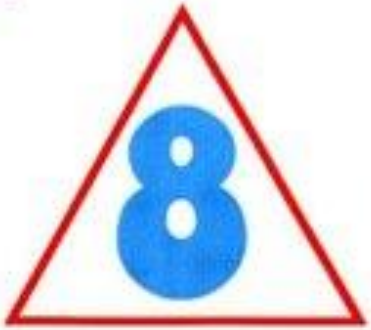

18 Запомни цифры. Найди картинку, на которой есть все они.

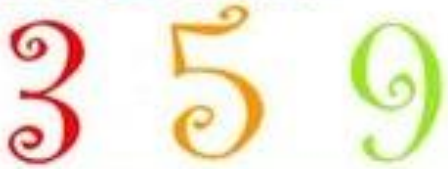

1

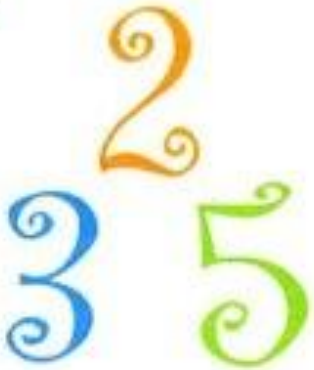

2

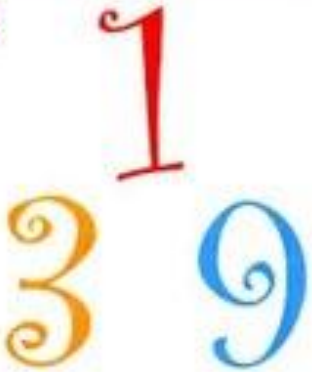

3

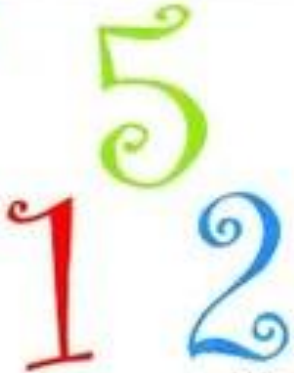

4

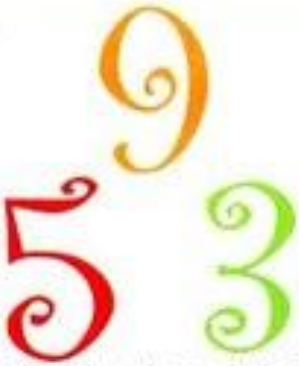

http://www.liveinternet.ru/users/maknika/

Развитие внимания

Найди все предметы

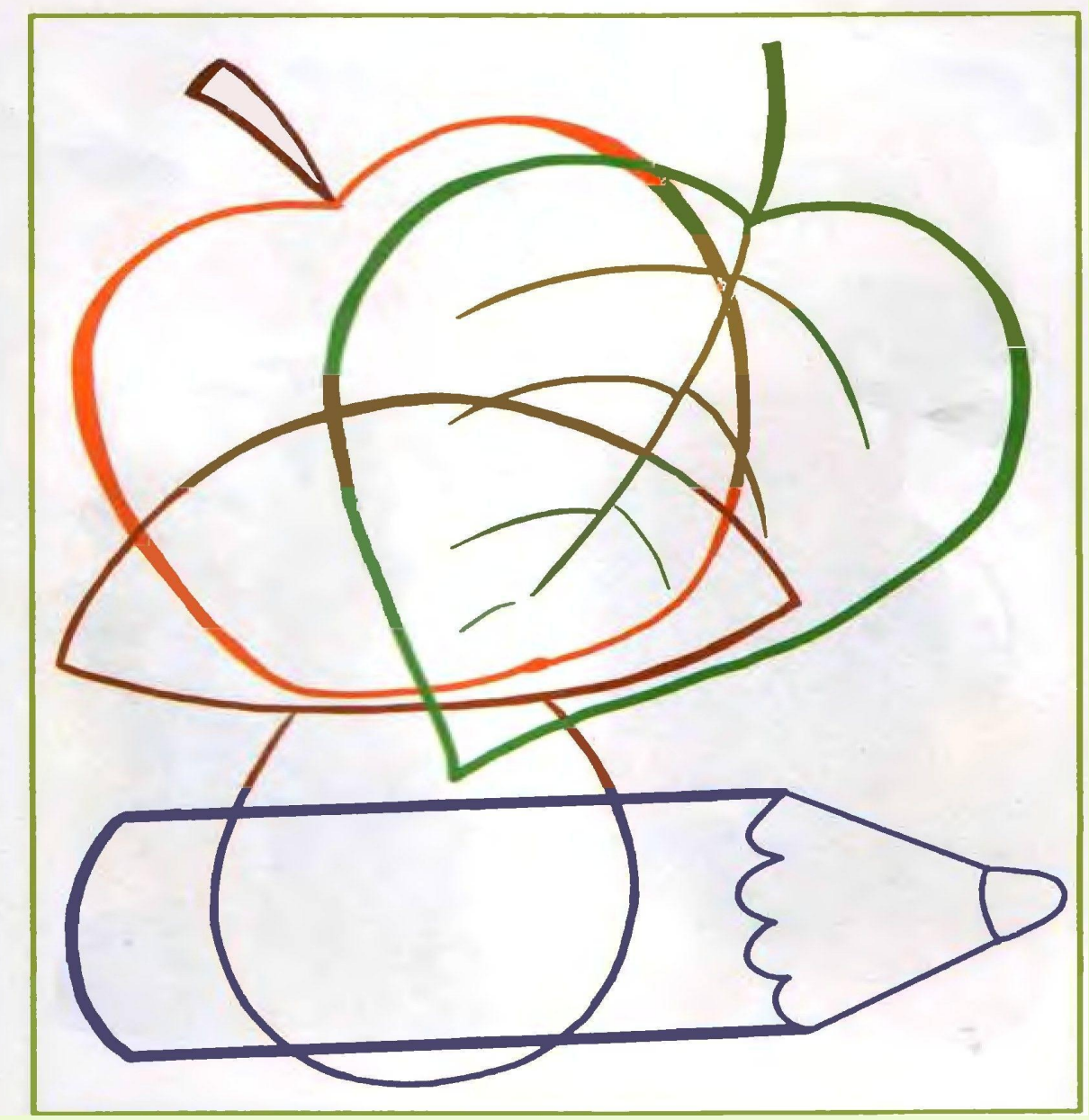

Повтори рисунок в пустых клетках

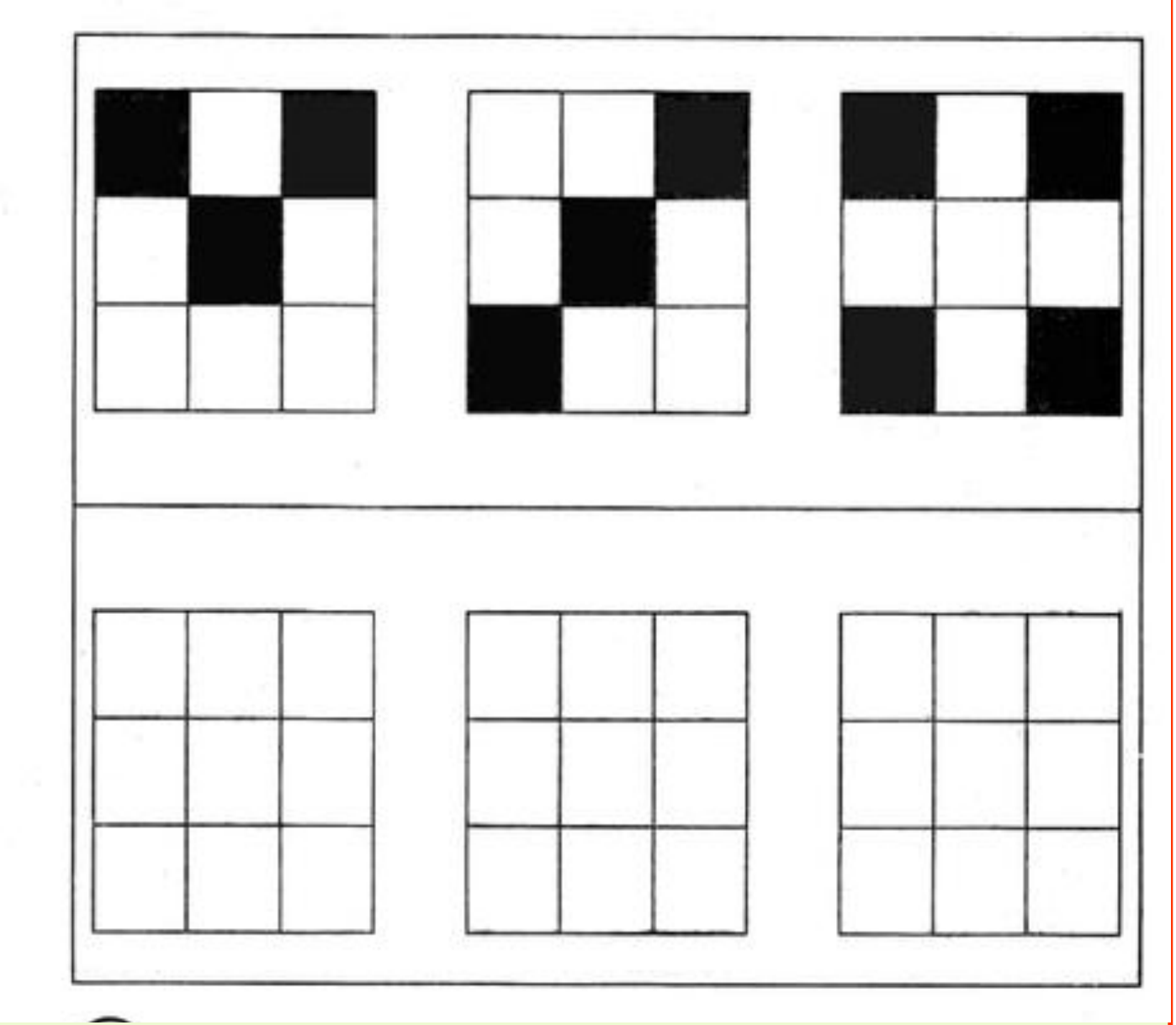

Проставь значки в таблице по образцу

Образец 1

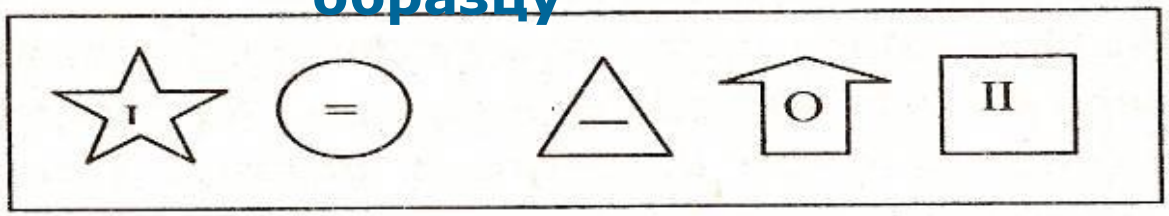

Таблица 1

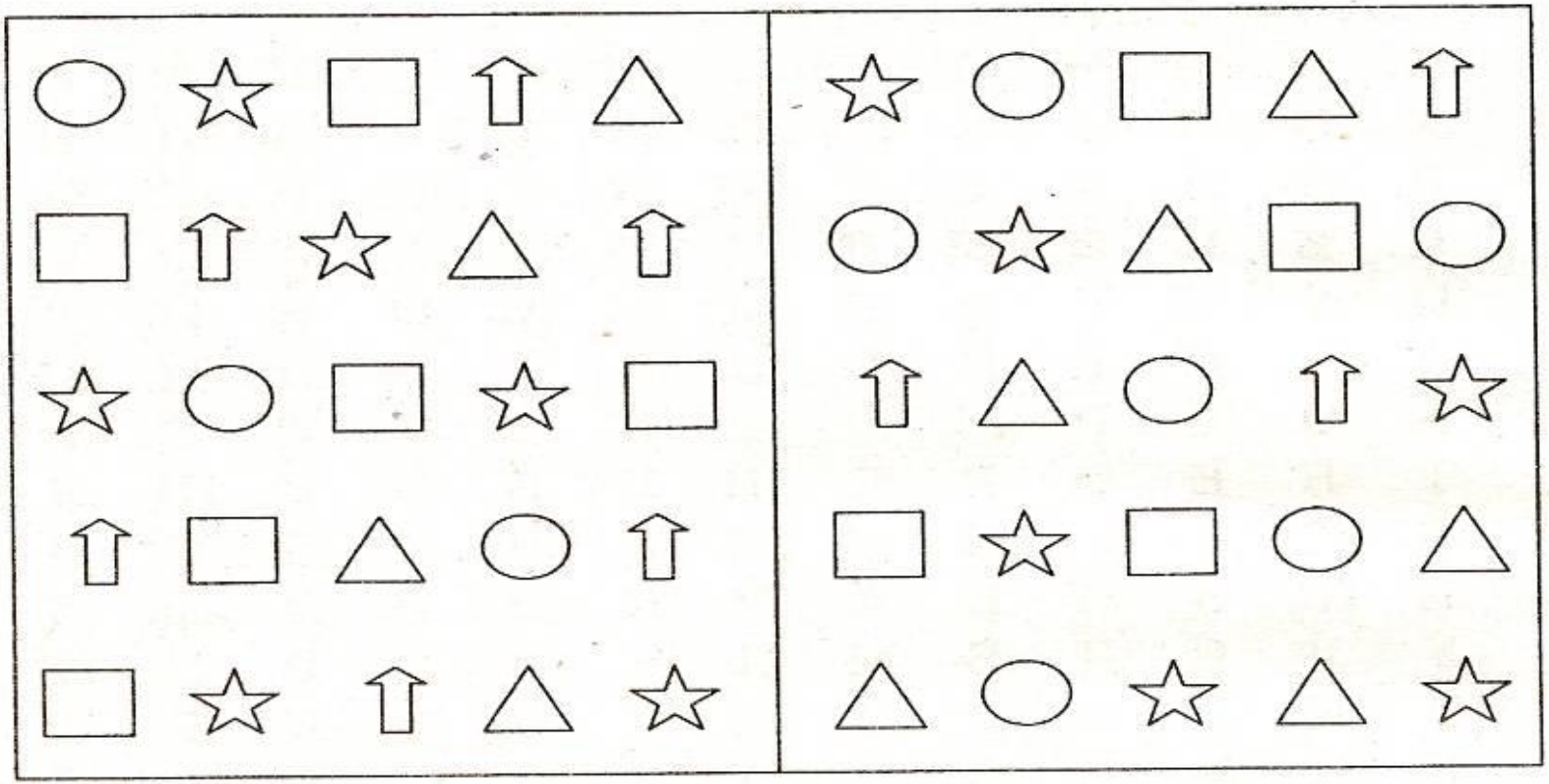

Спасибо за внимание!