Учимся выполнять умножение 1 класс

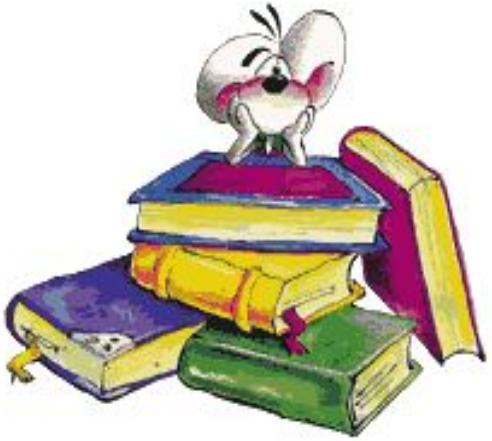

Урок 37

УМК «Начальная школа 21 века»

1.

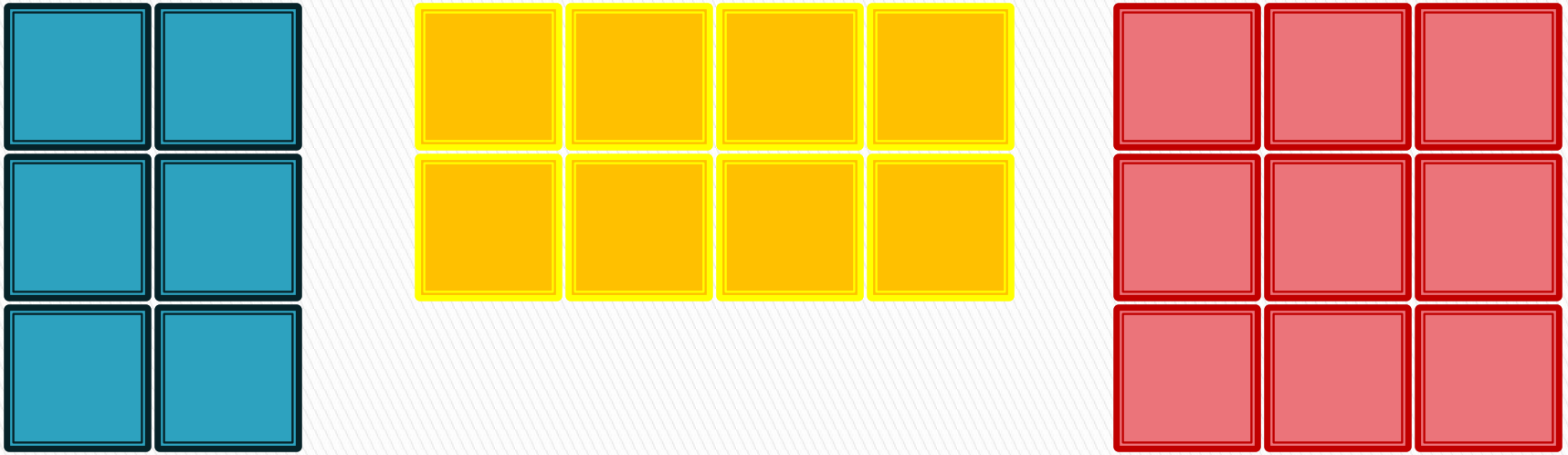

Сколько кубиков каждого цвета? Как сосчитать?

По кубиков фраза – это

2.

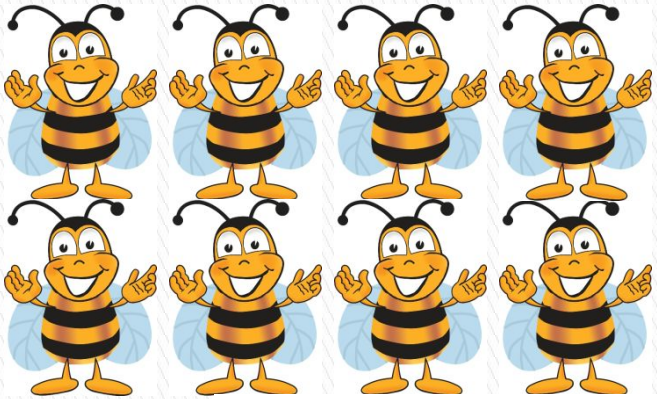

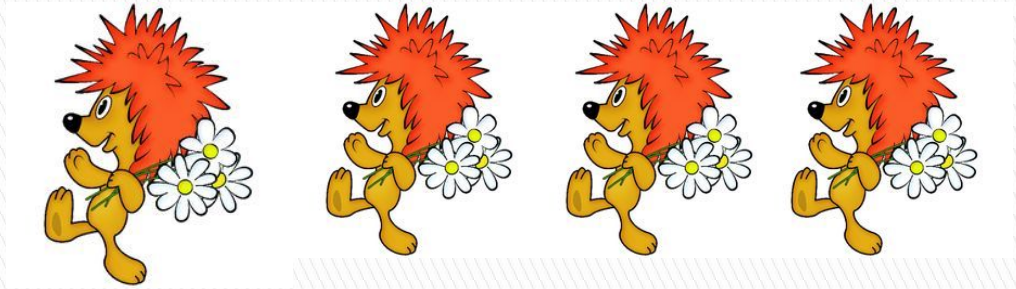

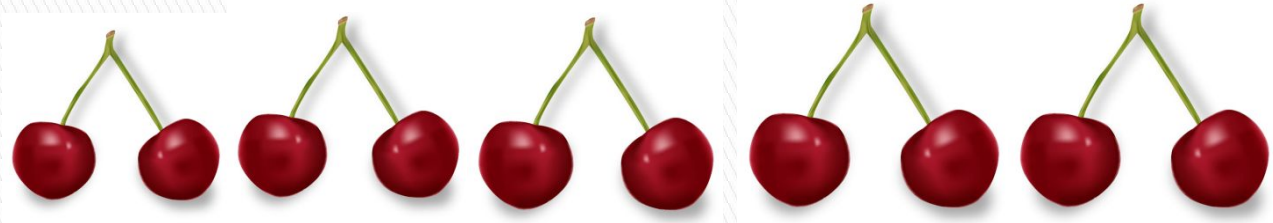

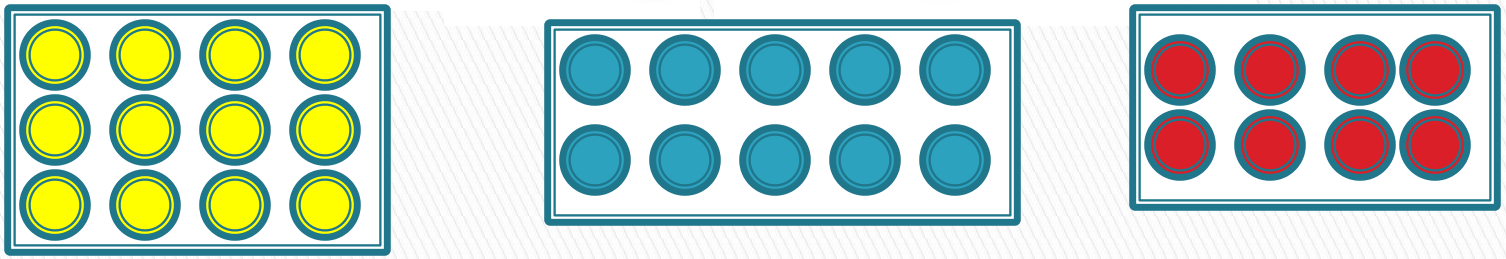

Подберите карточку с фишками к каждому рисунку.

По фишки раза – это .

3.

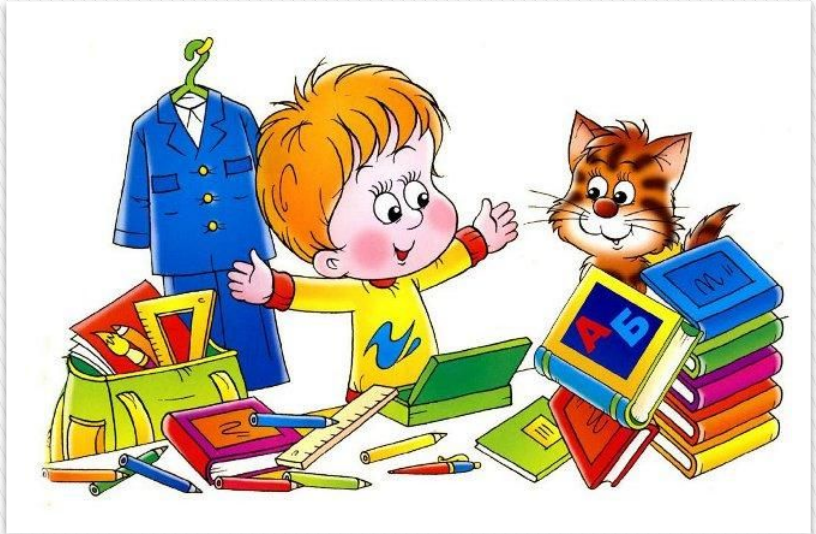

Объясни, как получено число.

10+3=13

10+5=15

10+7=17

10+2=12

10 и ■ - это ■

4.

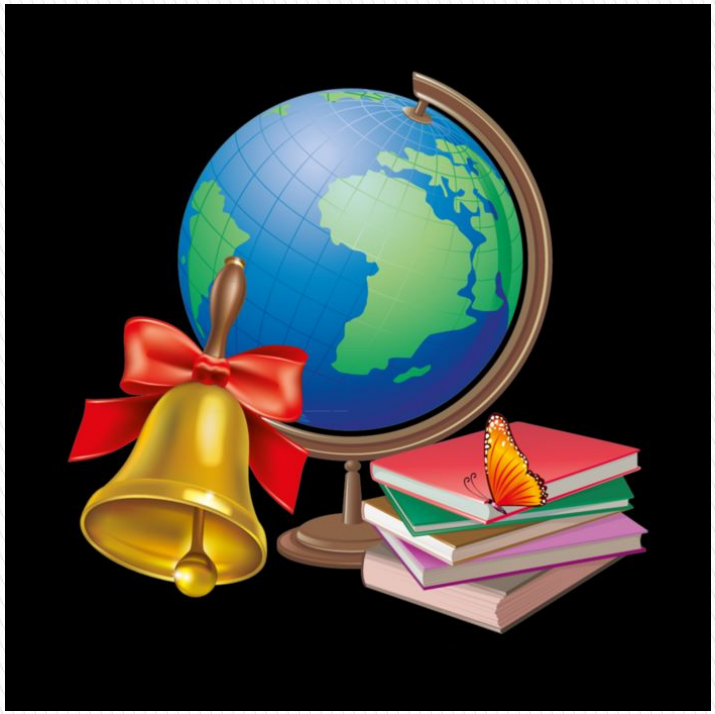

Какие числа пропущены?

10+ ■ =12

■ +3=13

10+ ■ =15

■ +9=19

5.

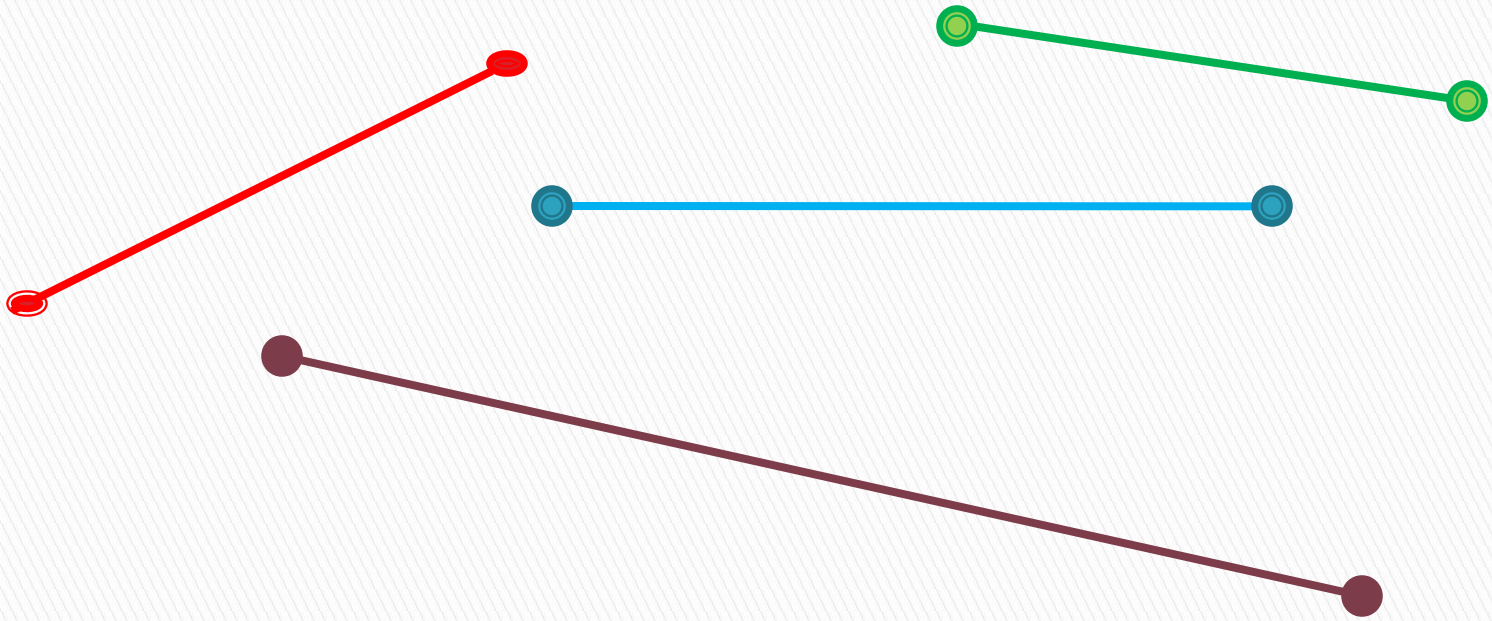

Какой отрезок имеет длину 5 см ?

Какие отрезки имеют длину больше 6 см ?

МОЛОДЦЫ!!!

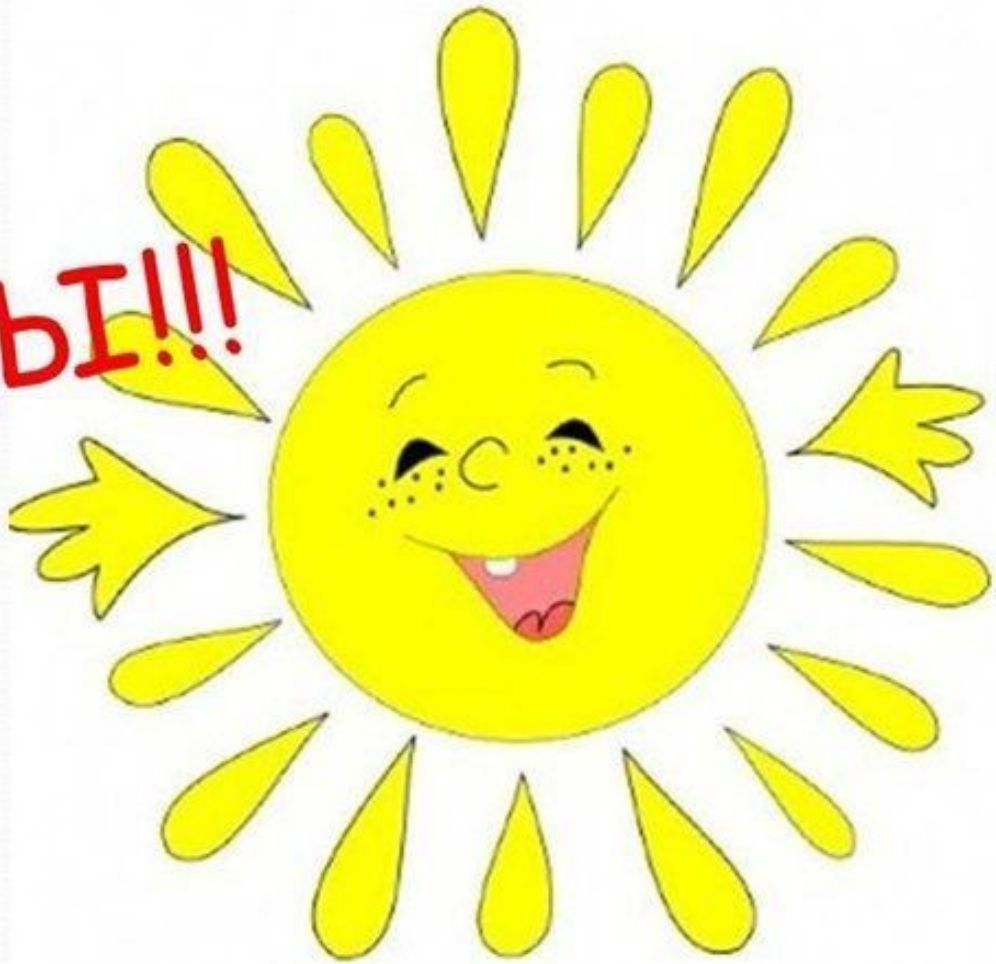