Знакомимся с многоугольниками

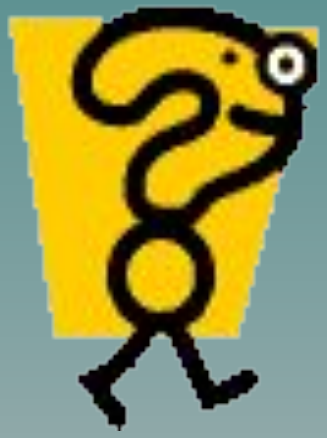

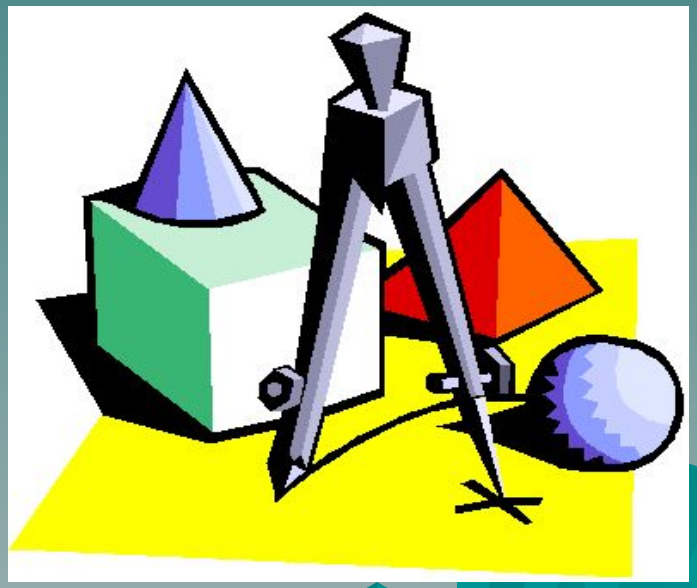

Сколько углов, вершин, сторон у каждой фигуры?

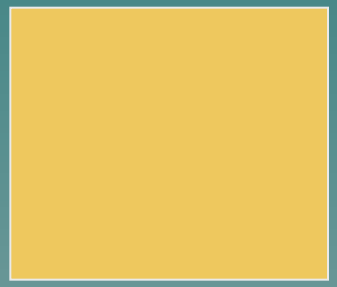

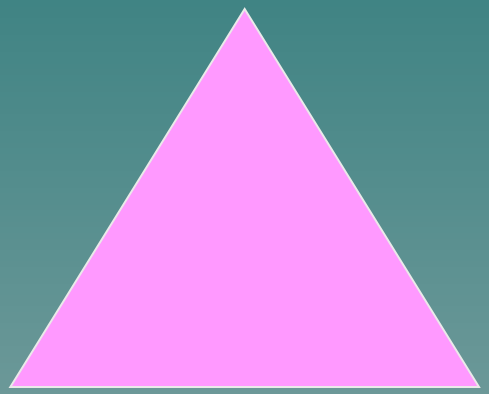

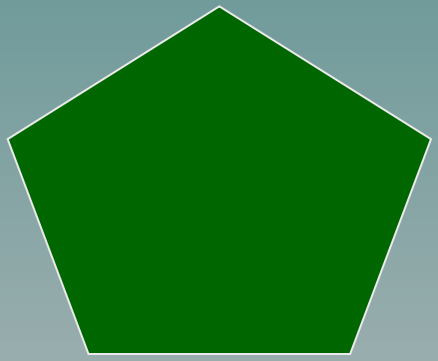

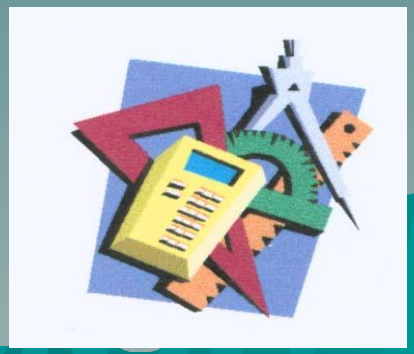

Все эти фигуры - многоугольники

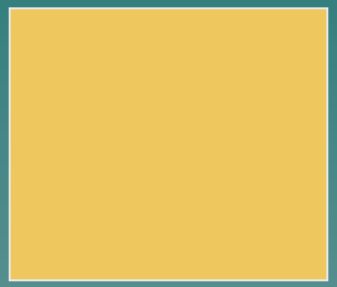

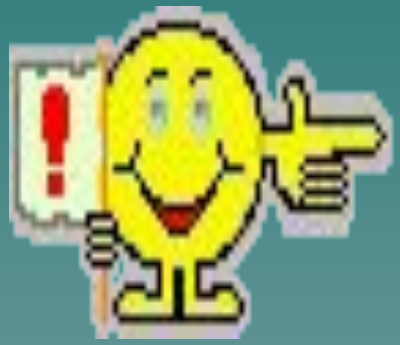

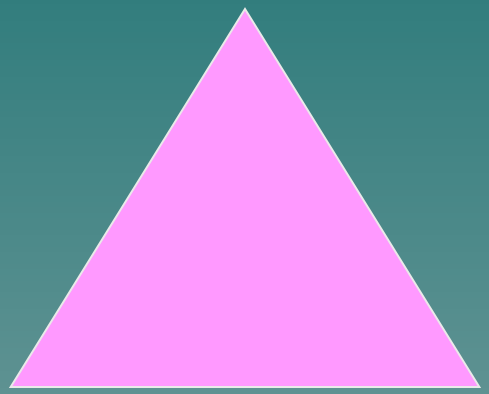

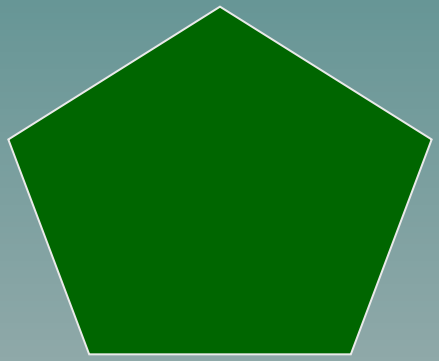

Назови каждый многоугольник по - другому

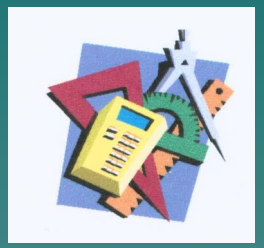

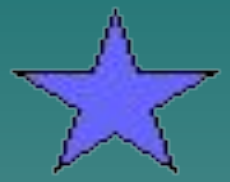

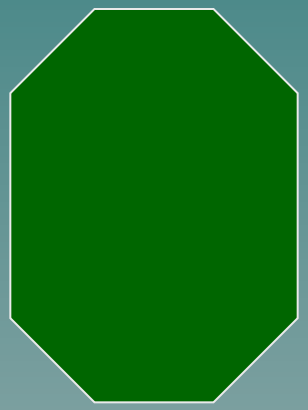

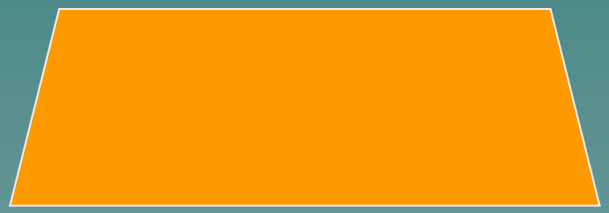

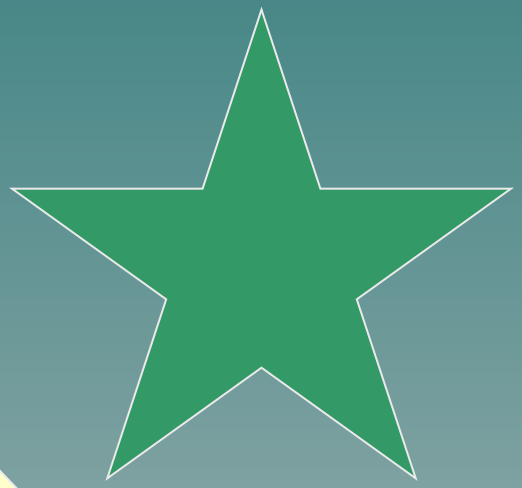

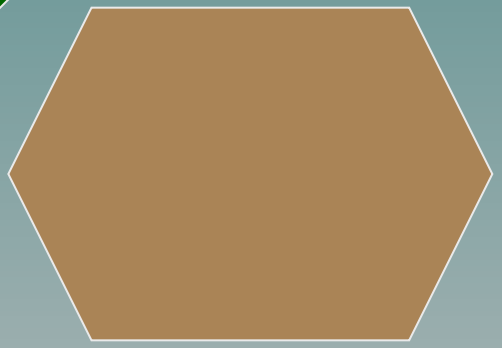

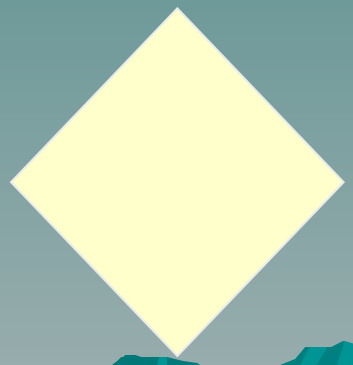

Выбери только многоугольники

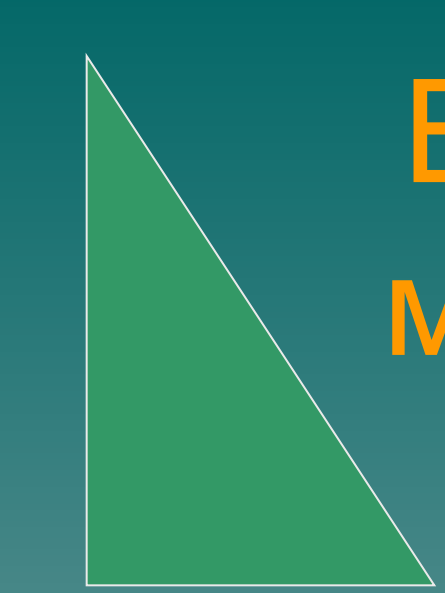
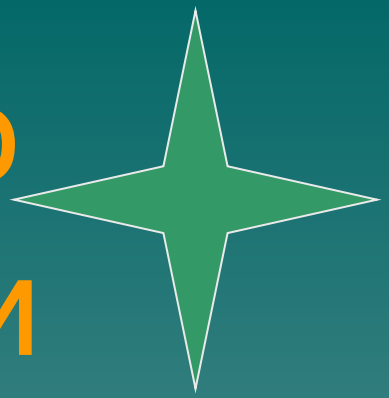
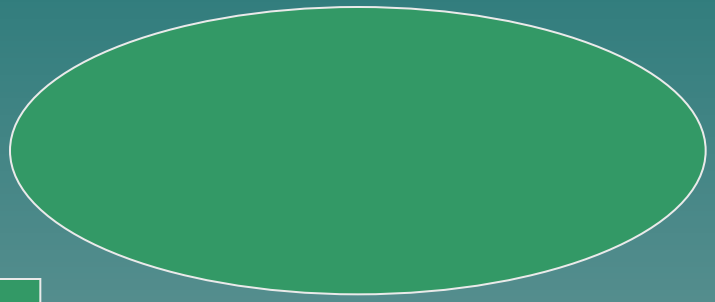
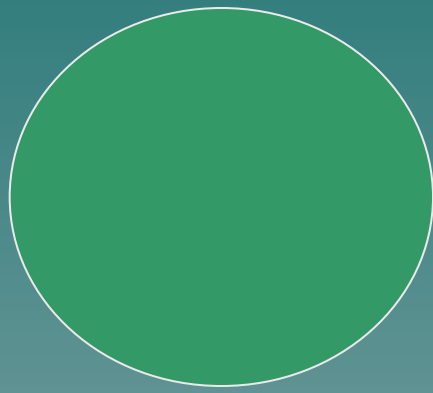
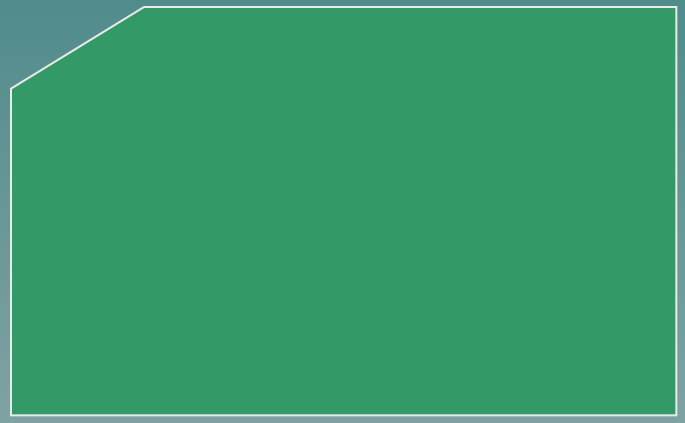
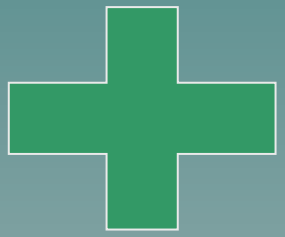
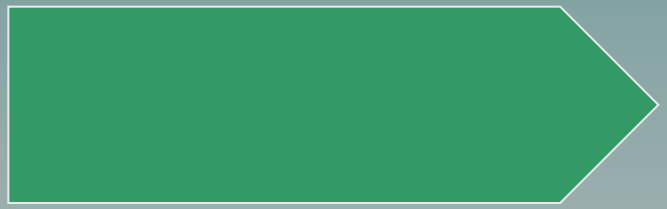
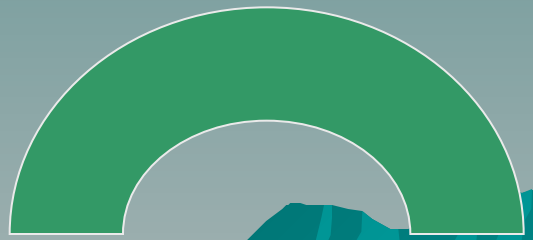
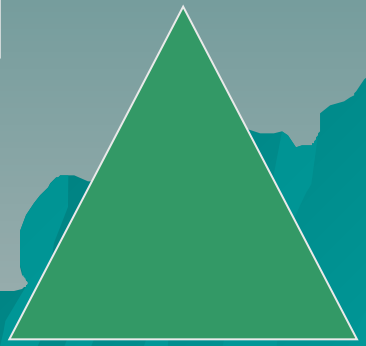

Раздели на группы

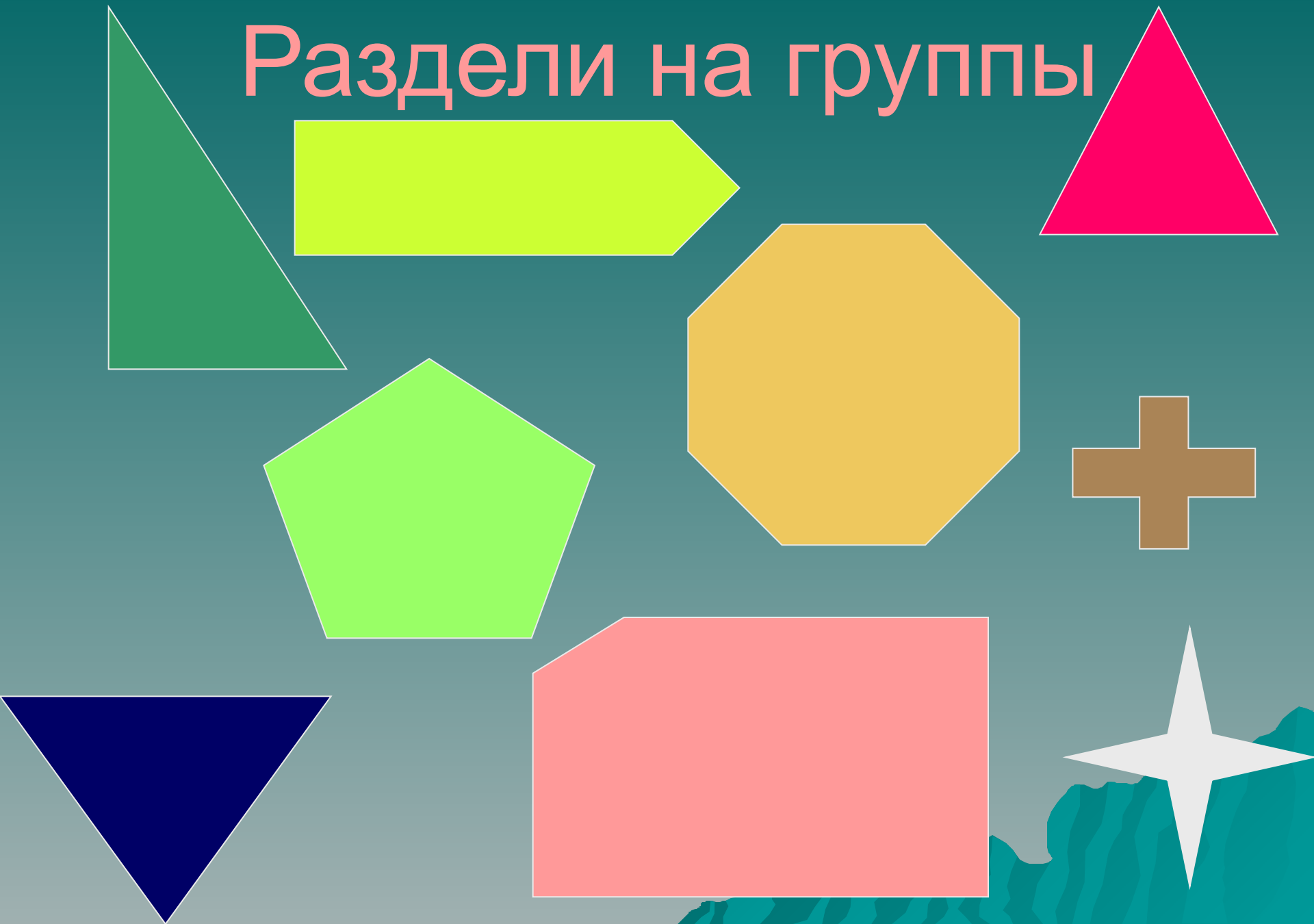