Тема урока:

Треугольник

«Учиться нелегко,
но интересно»
Я.Каменский

Учитель математики: Морокова Инна Владимировна

Цели урока:

- Систематизировать знания по теме: «Треугольник»;
- Научить определять виды треугольников;
- Формировать умение вычислять периметр, сумму углов треугольника;
- Развивать внимание, логическое мышление, математическую речь.

Перед вами геометрические фигуры:

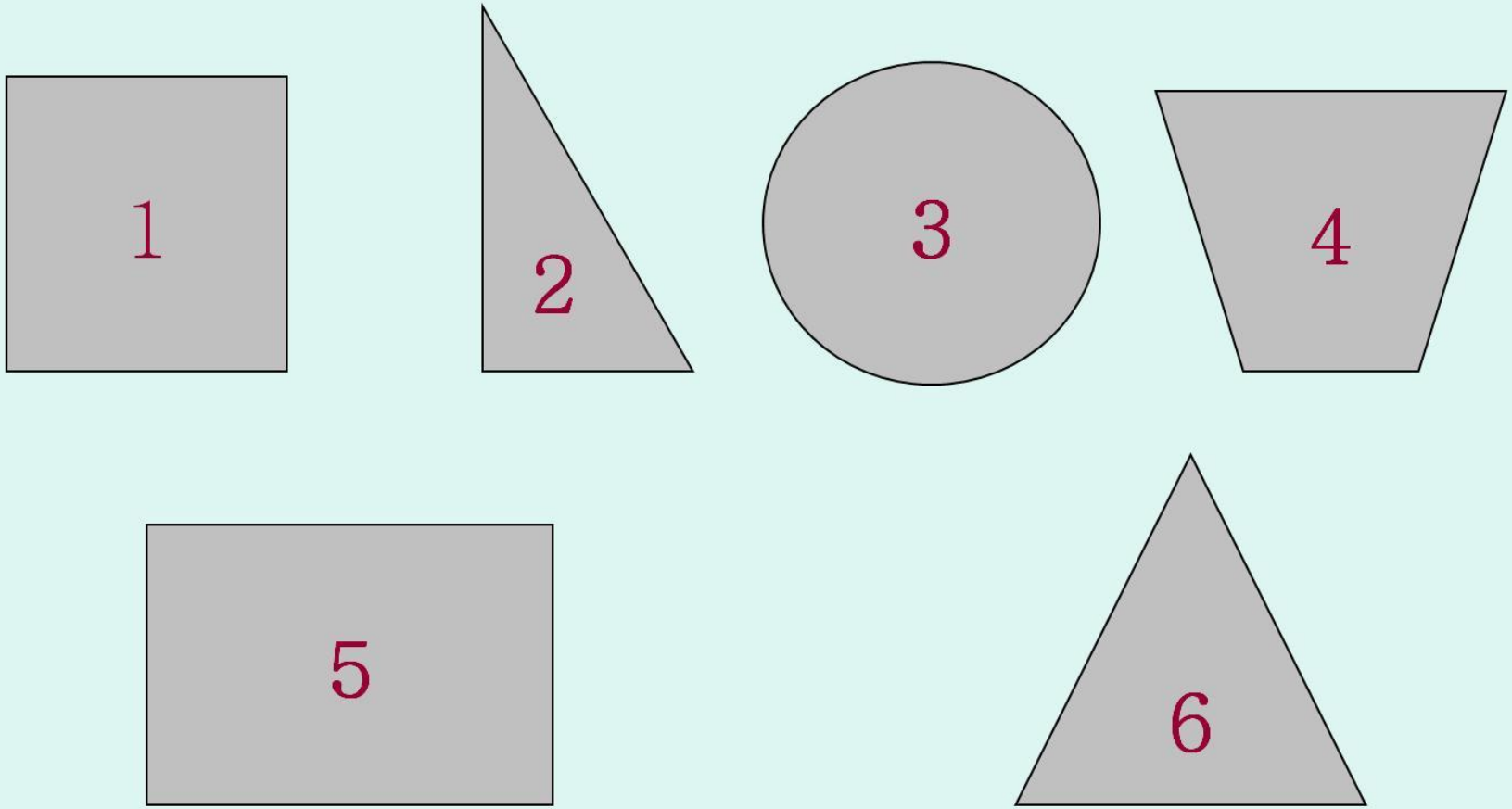

Треугольник-

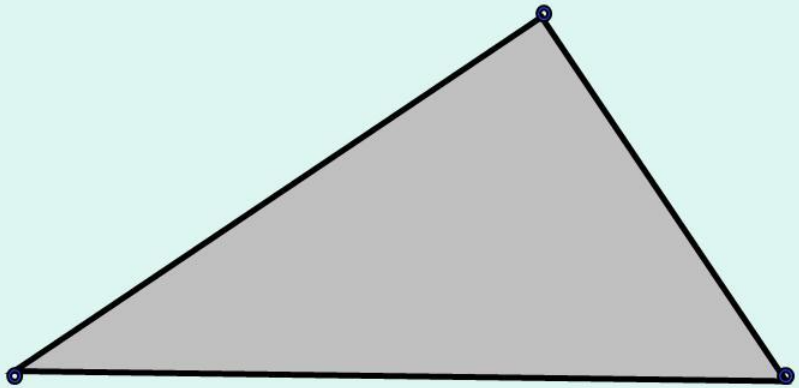

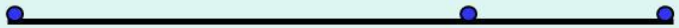

это фигура, состоящая из трех точек, не лежащих на одной прямой и отрезков, попарно соединяющих эти точки.

Элементы треугольника

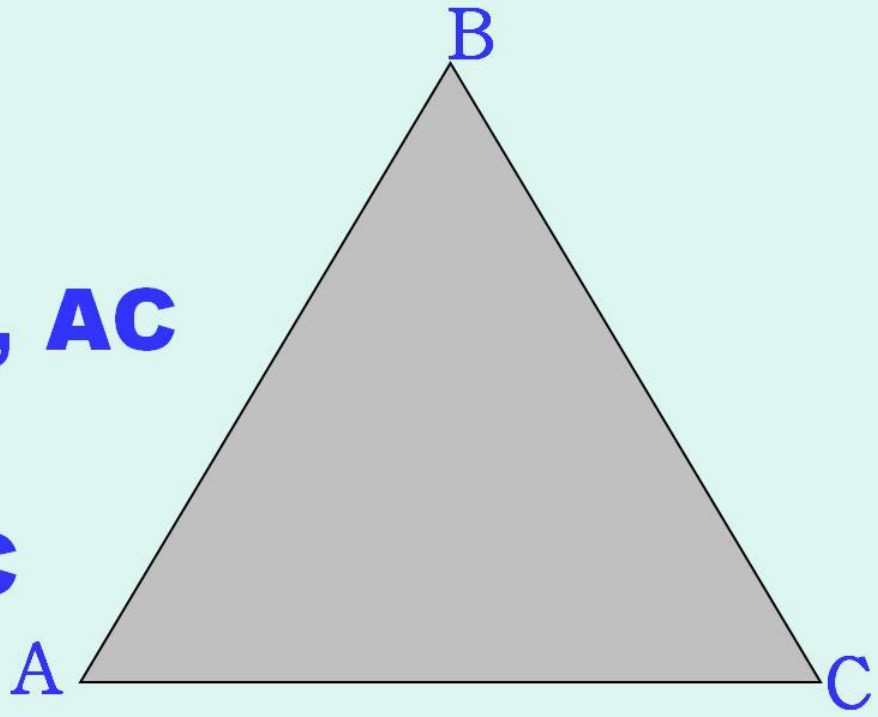

△ ABC

- **Стороны AB, BC, AC**
- **Углы A, B, C**
- **Вершины A, B, C**

Виды треугольников

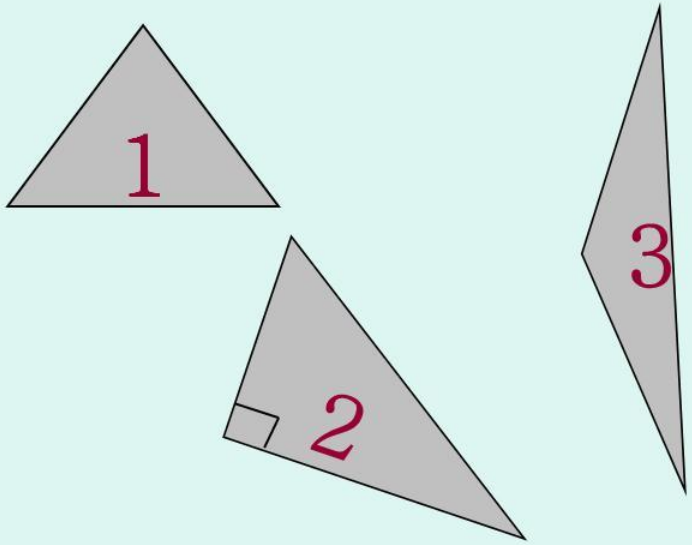

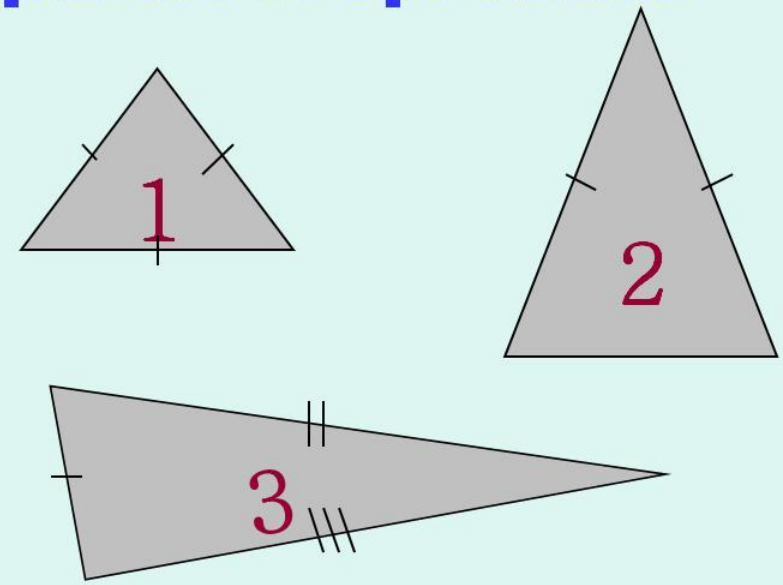

По углам

- **остроугольный**
- **тупоугольный**
- **прямоугольный**

По сторонам

- **разносторонний**
- **равнобедренный**
- **равносторонний**

Прямоугольный

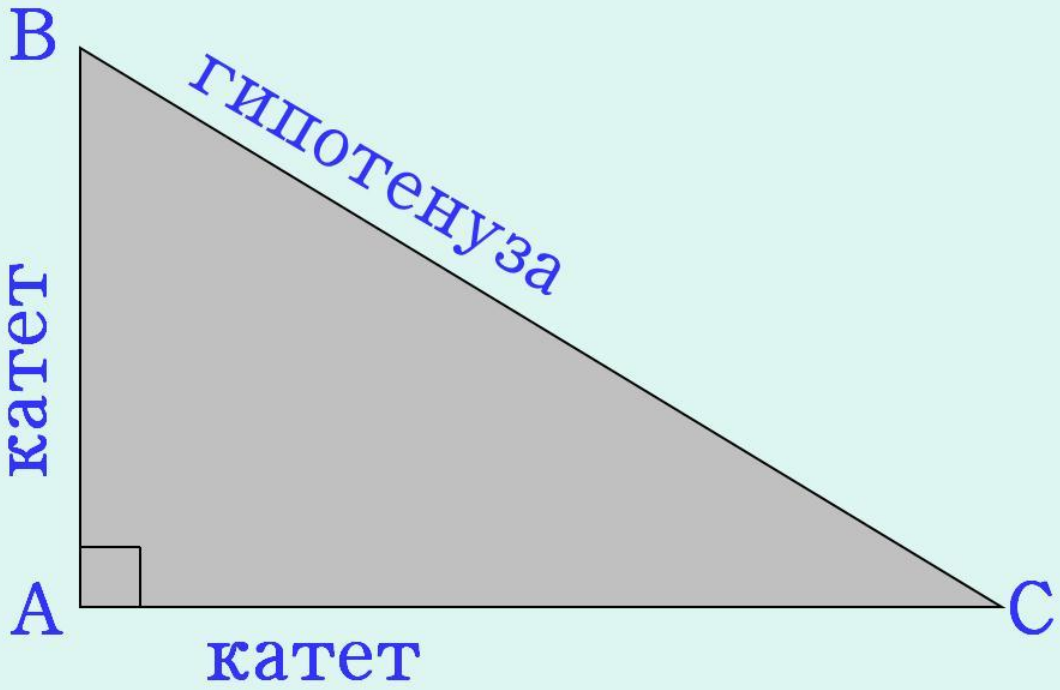

∠ A – прямой

Равнобедренный

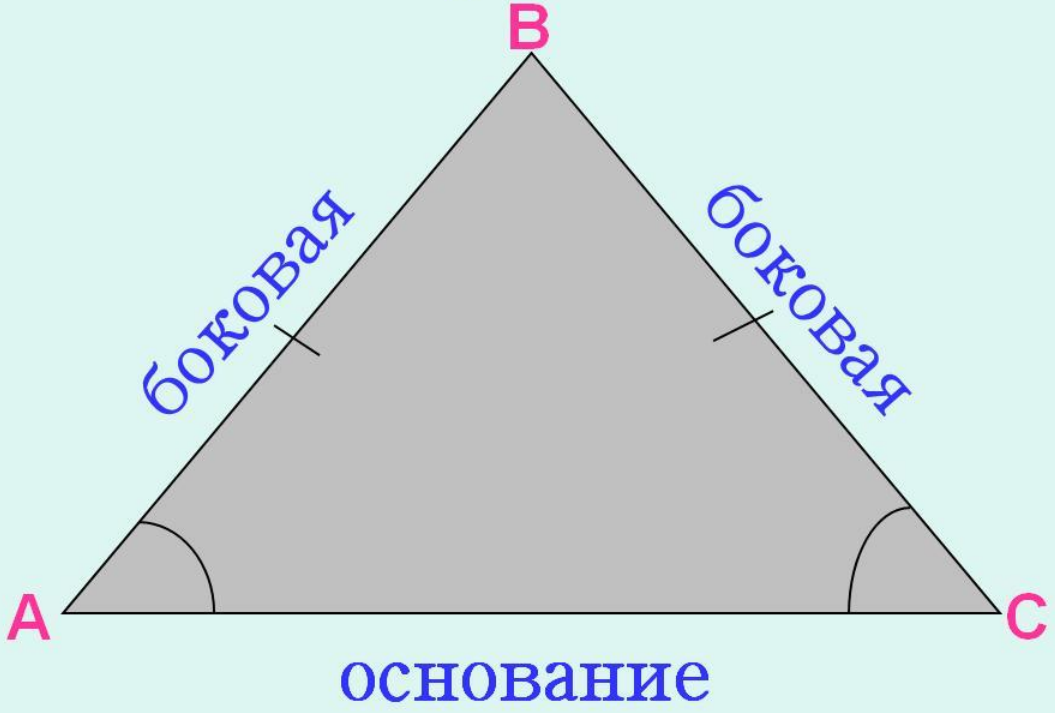

- боковые стороны равны AB=BC
- углы при основании равны

  ∠A= ∠C

Равносторонний

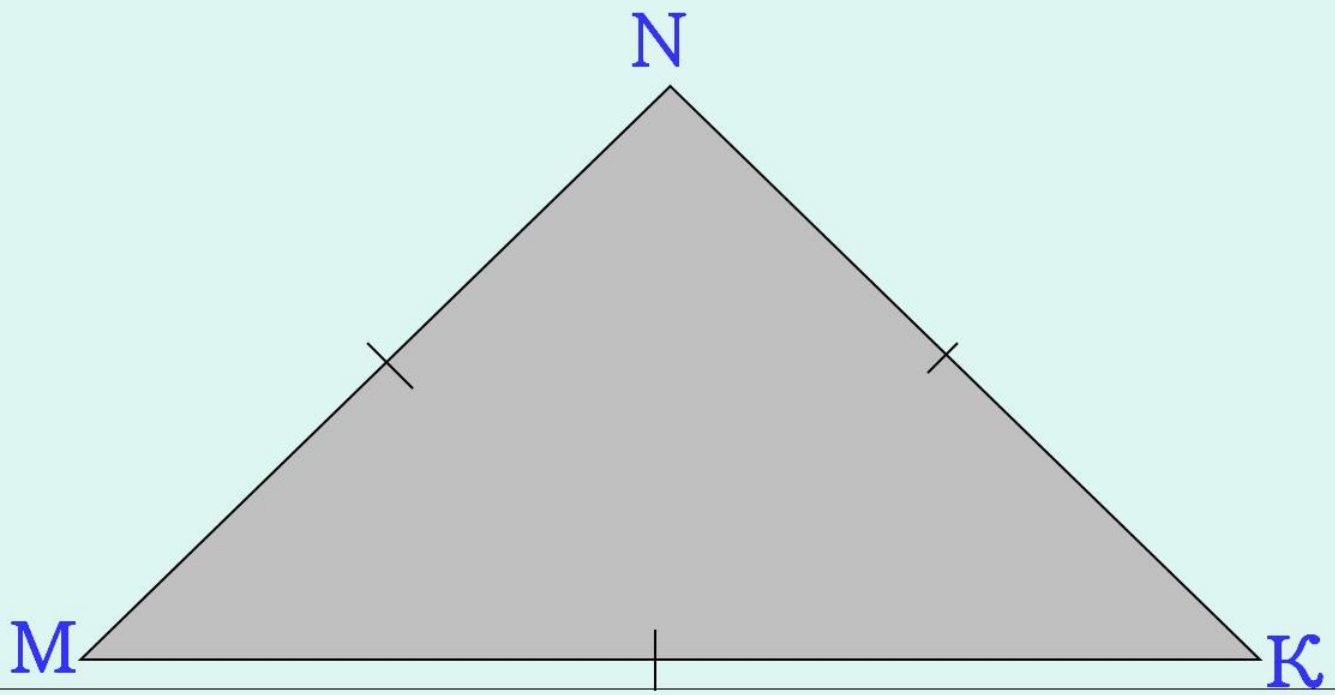

- стороны равны MN=NK=KM
- углы равны ∠M= ∠N= ∠K

Сумма углов в треугольнике равна 180°

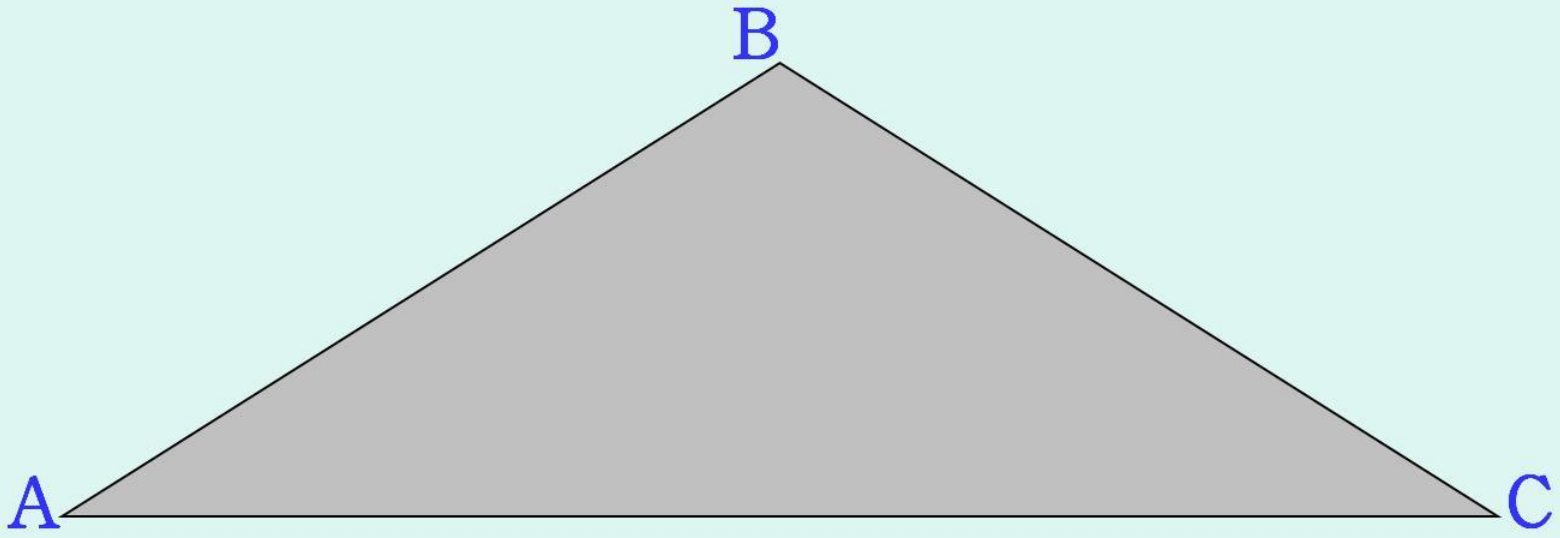

$\angle A + \angle B + \angle C = 180°$

Вычислите градусную меру угла и определите вид треугольника

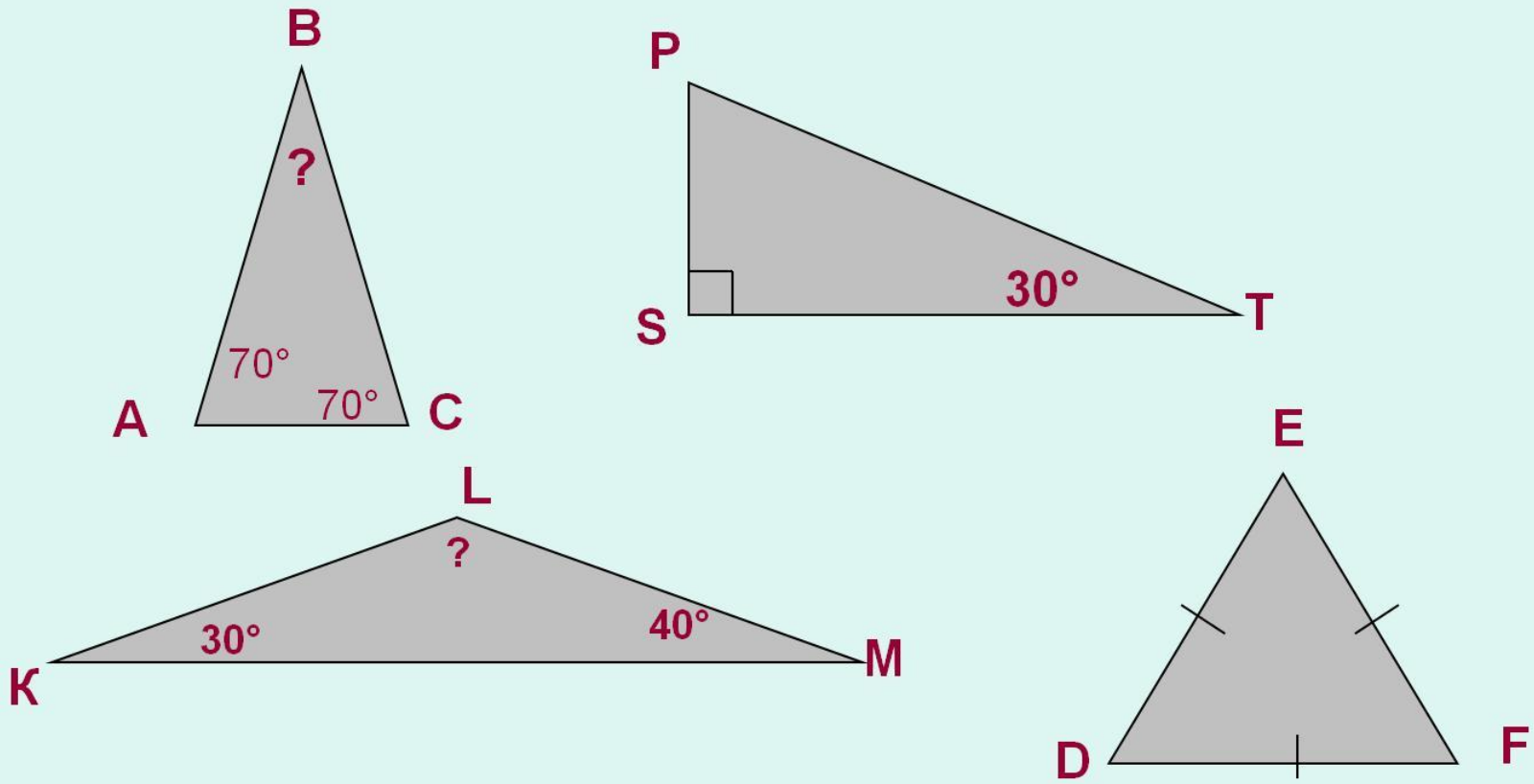

Вычислите периметр треугольника

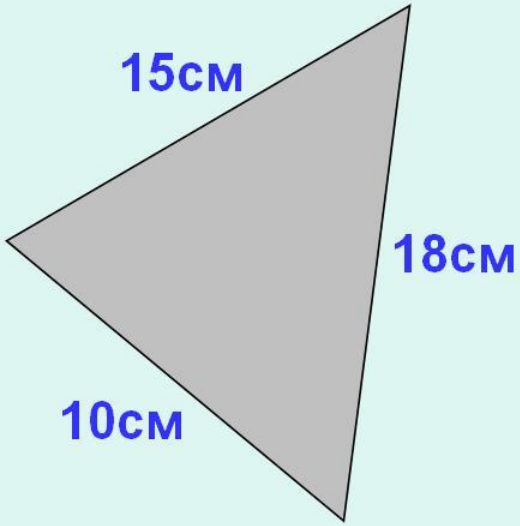

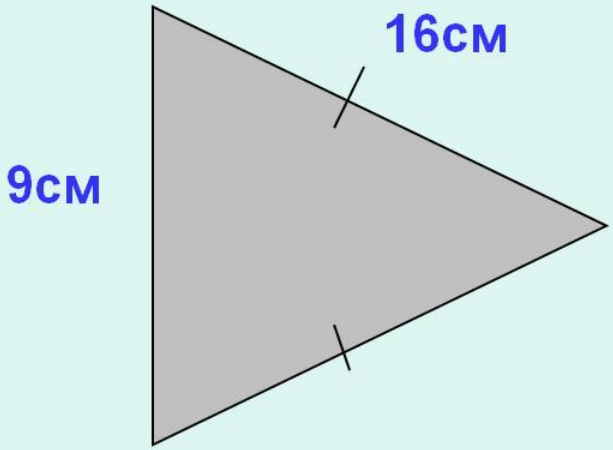

P=15+18+10=43(см)

P=16+16+9=41(см)

Проверь себя!

I Вариант

1.

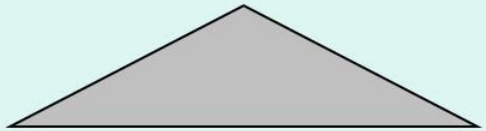

Определи вид треугольника:

А. Остроугольный
Б. Тупоугольный
В. Прямоугольный
Г. Равносторонний

II Вариант

1.

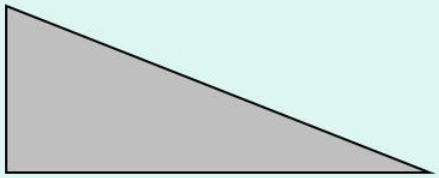

Определи вид треугольника:

А. Остроугольный
Б. Прямоугольный
В. Тупоугольный
Г. Равнобедренный

2.Углы треугольника составляют 40°, 80°, 60°. Определите вид треугольника.

А.Остроугольный
Б.Равнобедренный
В.Тупоугольный
Г.Прямоугольный

2.Стороны треугольника составляют 14см, 18см, 14см. Определите вид треугольника.

А.Равнобедренный
Б.Остроугольный
В.Равносторонний
Г.Разносторонний

3.

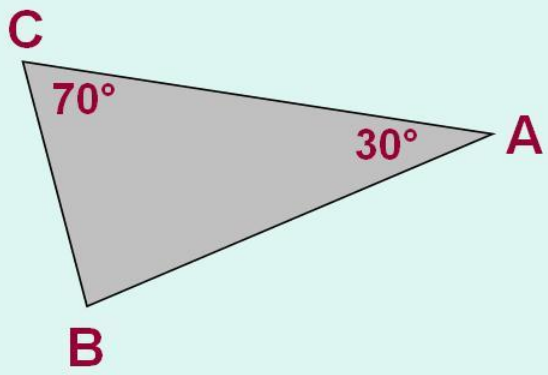

Определите величину угла В.

А.100°

Б. 40°

В. 80°

Г. 20°

3.

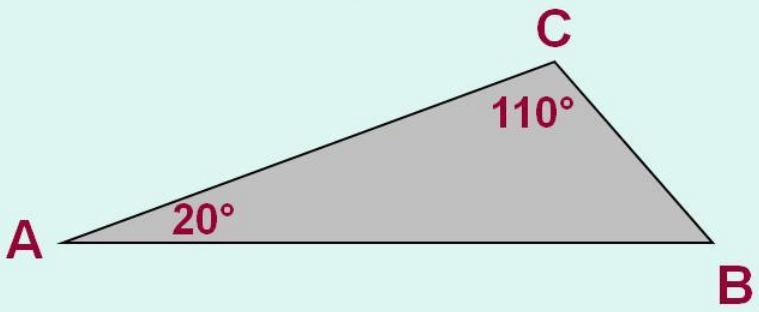

Определите величину угла В.

А.60°

Б. 100°

В. 50°

Г. 70°

4.

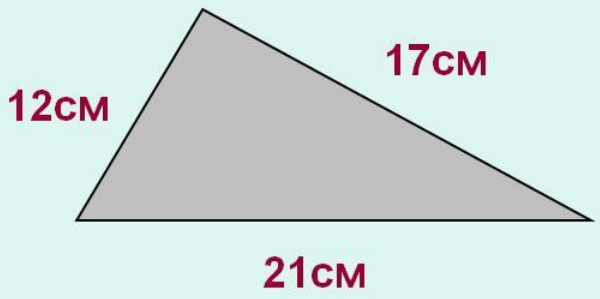

Вычислите периметр треугольника.

А. 49см

Б. 52см

В. 40см

Г. 50см

4.

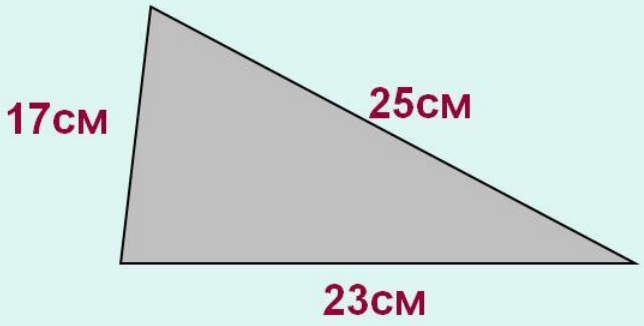

Вычислите периметр треугольника.

А. 60см

Б. 52см

В. 45см

Г. 65см

5.

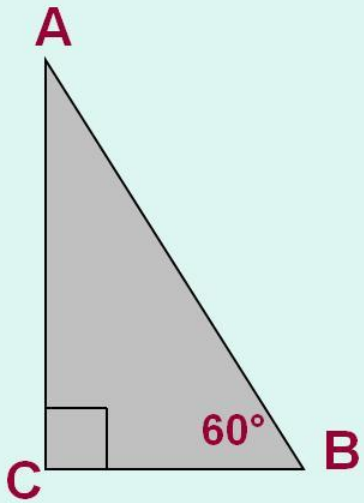

Определите величину угла А.

А. 30°

Б. 120°

В. 10°

Г. 50°

5.

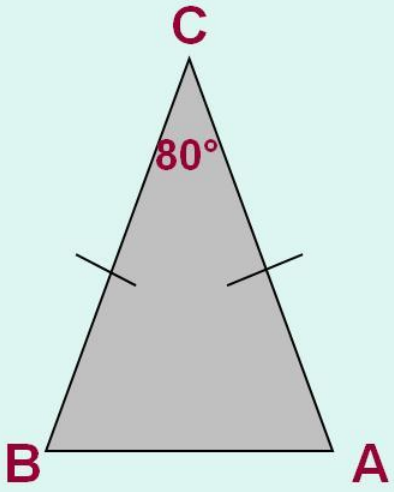

Определите величину угла А.

А. 50°

Б. 100°

В. 80°

Г. 20°

Ответы:

	I Вариант	II Вариант
1	Б	Б
2	А	А
3	В	В
4	Г	Г
5	А	А

Домашнее задание:

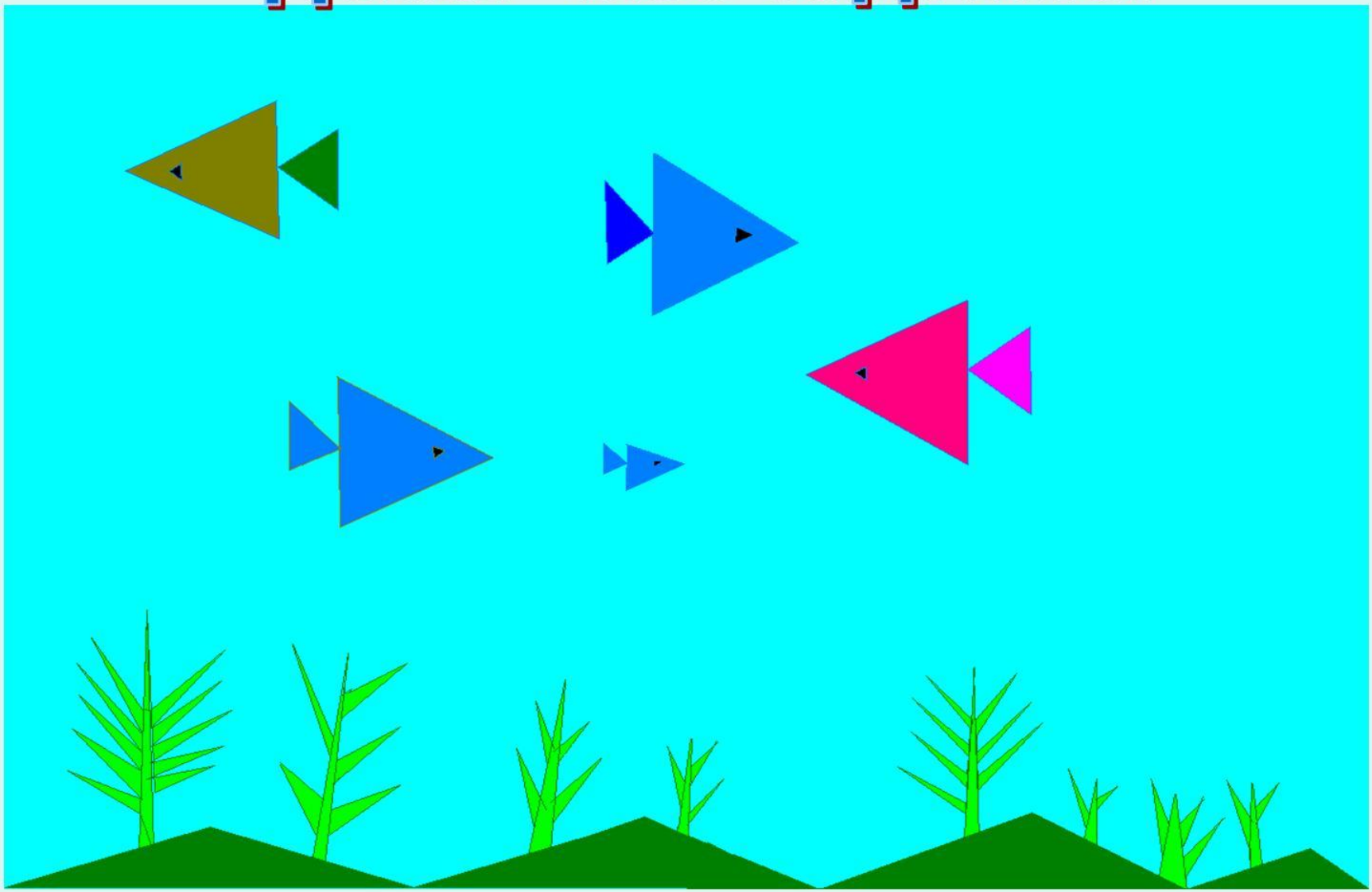

ВЕЛИКИЕ ЗАГАДКИ ЗЕМЛИ

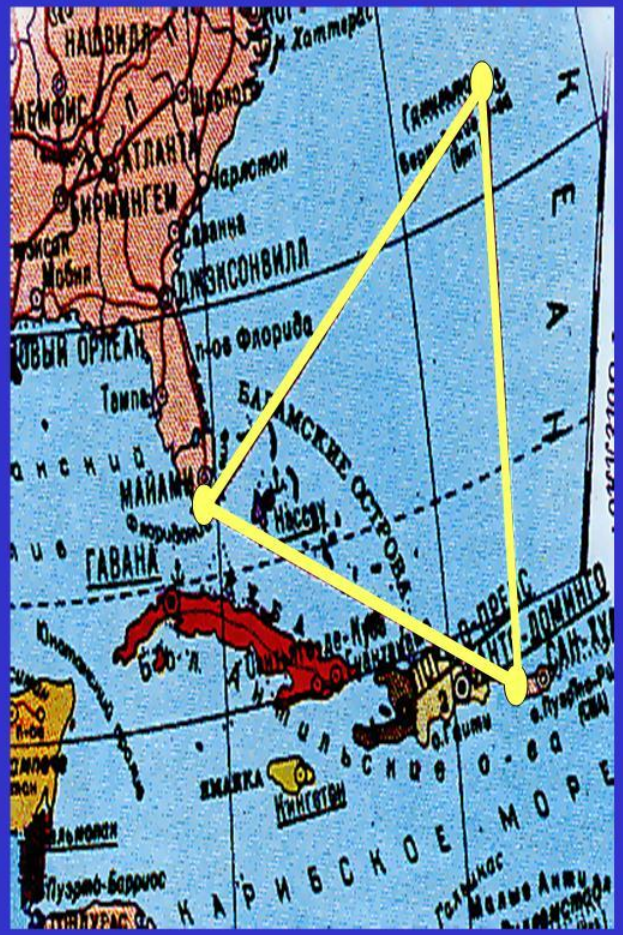

Бермудский треугольник

Кто не слышал
о загадочном Бермудском треугольнике,
в котором бесследно
исчезают корабли и самолеты?
А ведь знакомый вам с детства
треугольник также таит в себе
немало интересного...

Спасибо за урок!