Урок математики в 1 классе
Тема урока:
«Введение понятия «задача». Этапы работы над задачей. Алгоритм рассуждения и оформления.»

Учитель Карева О. П.
МОУ- Лицей №5
г. Мценска Орловской обл.

О чем будет урок ?
Задание 1

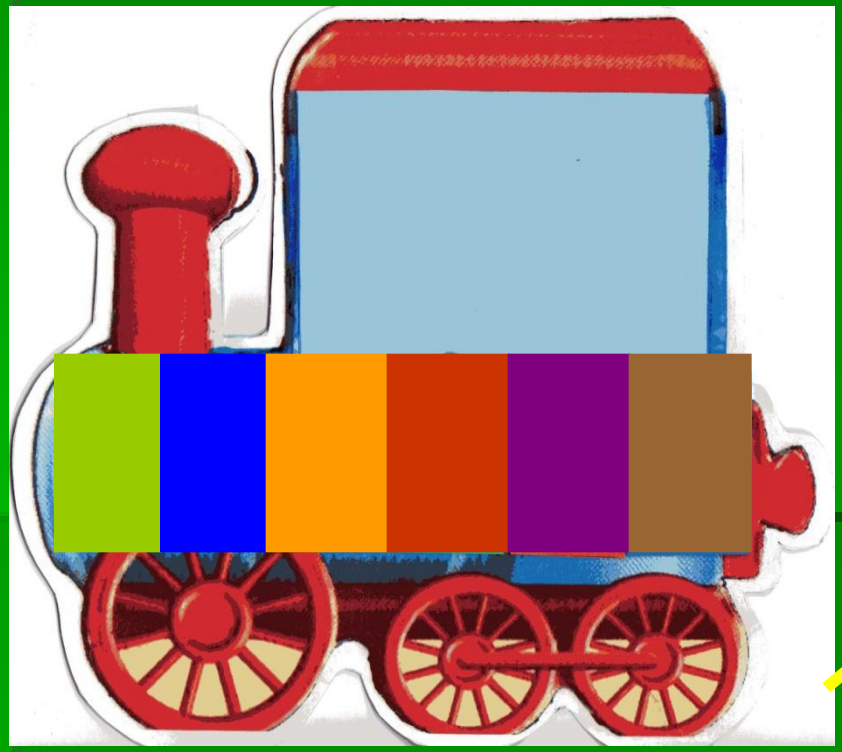

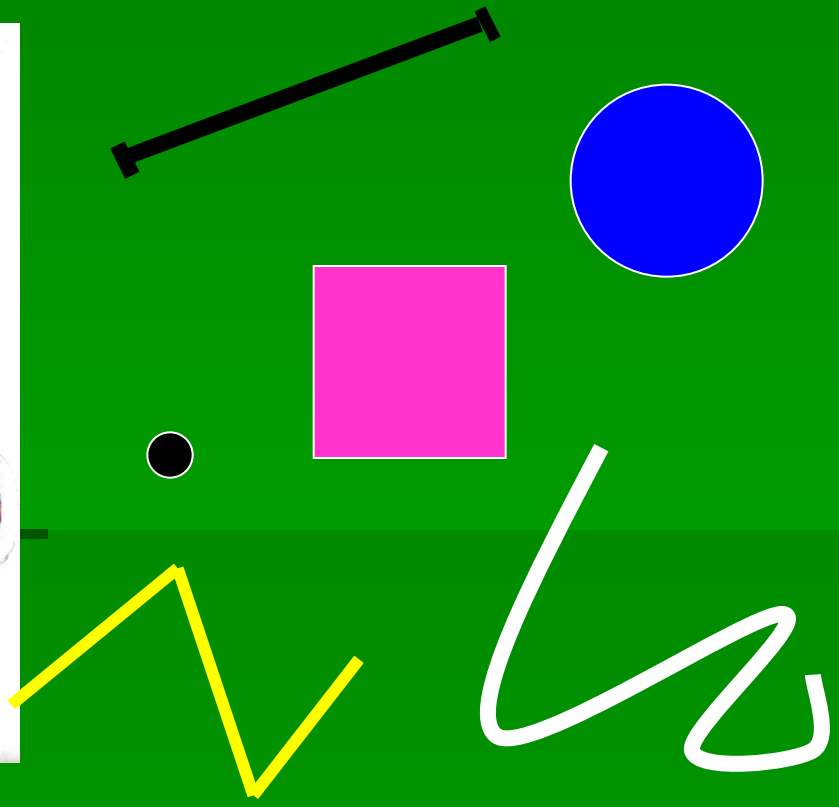

Правильный ответ

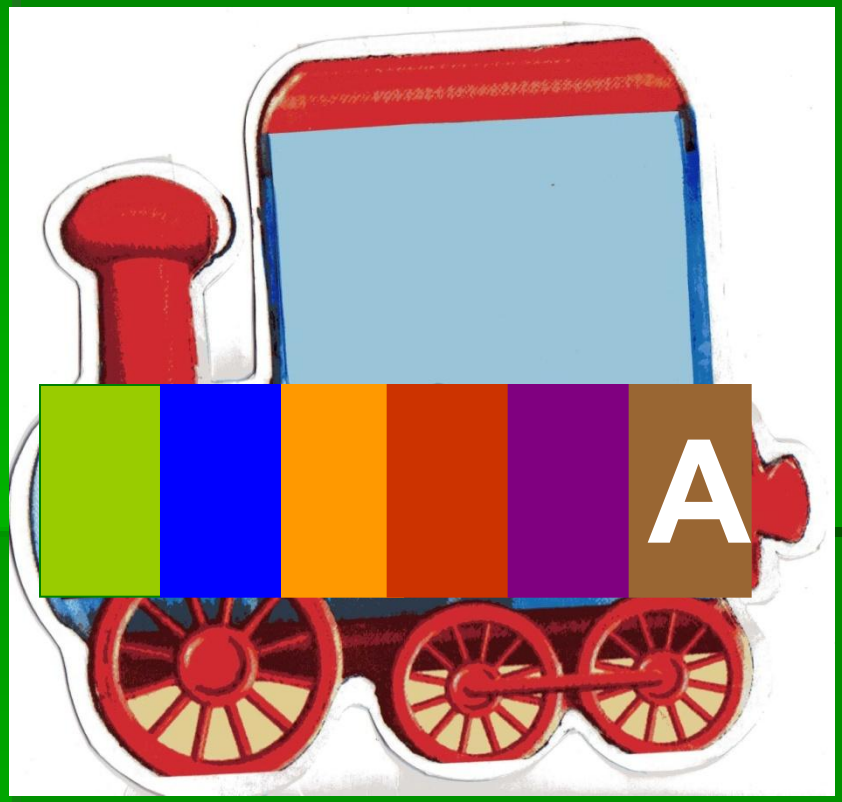

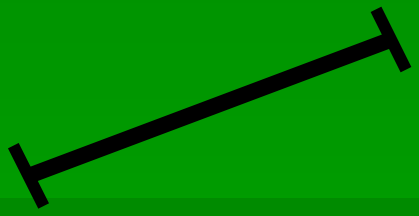

Продолжаем размышлять…
Задание 2

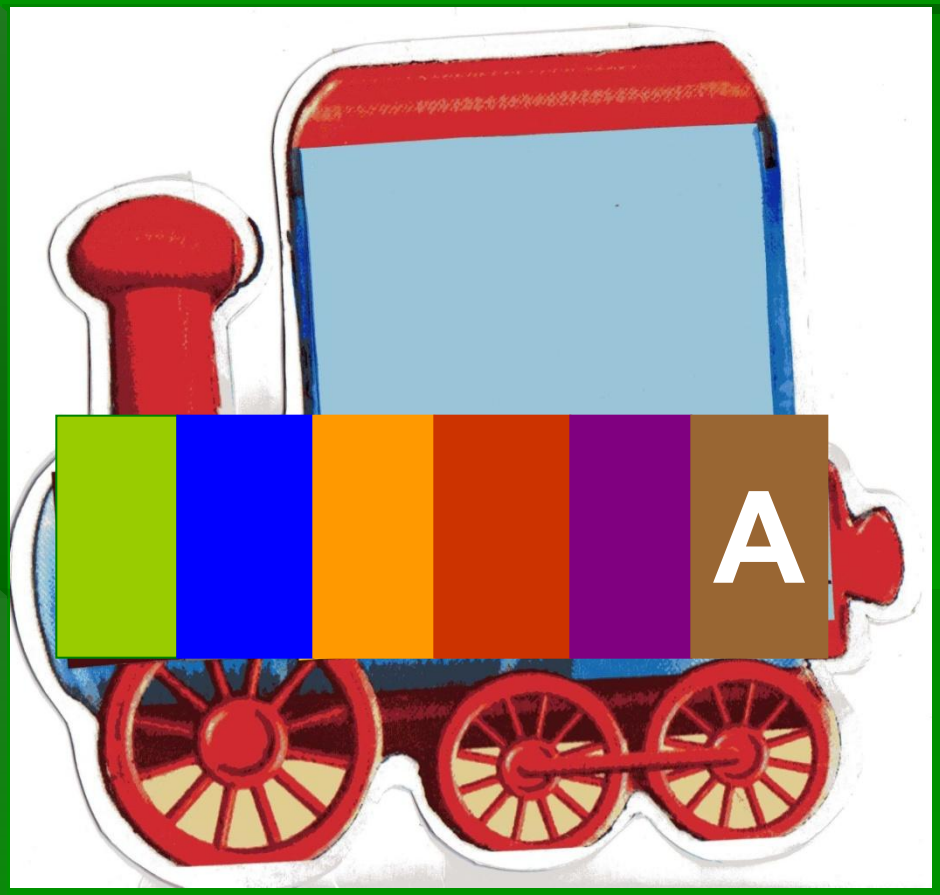

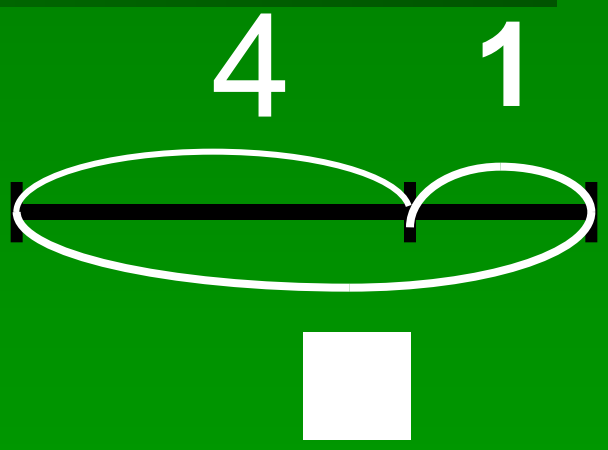

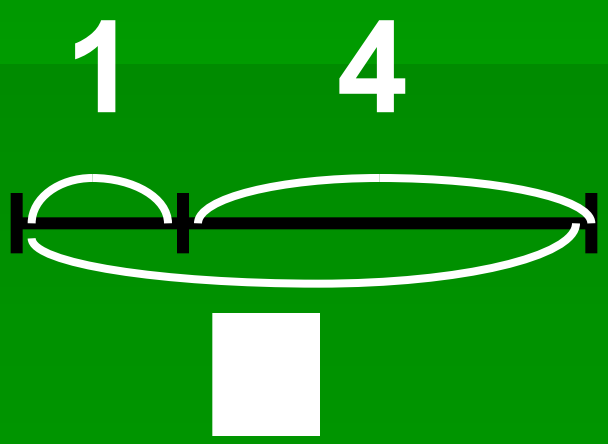

Правильный ответ

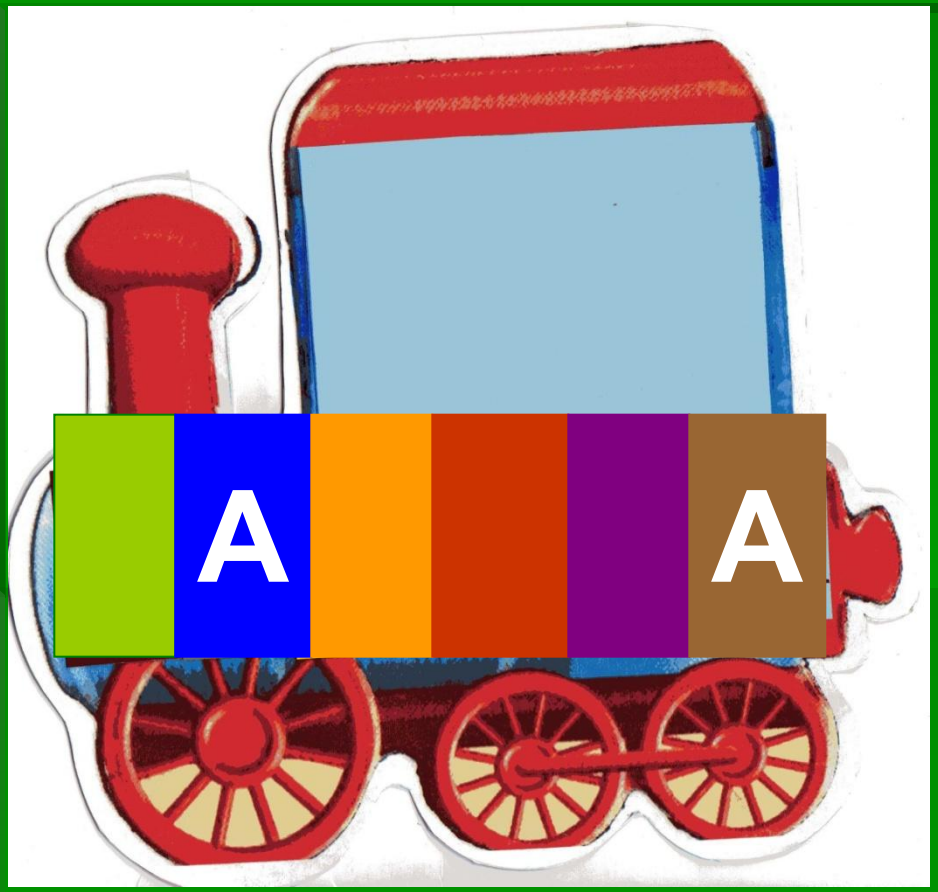

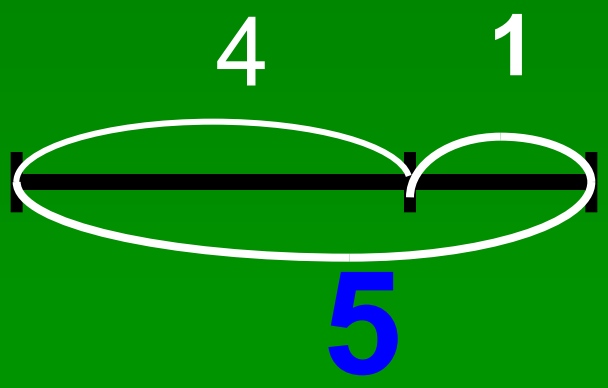

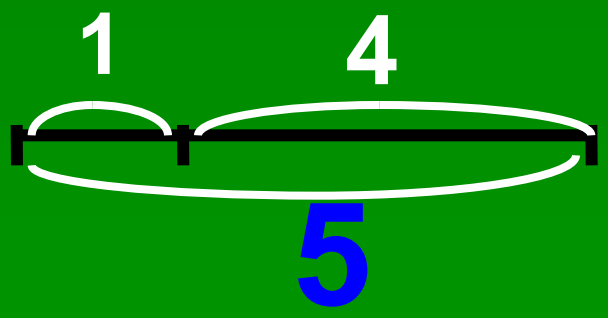

Задание 3

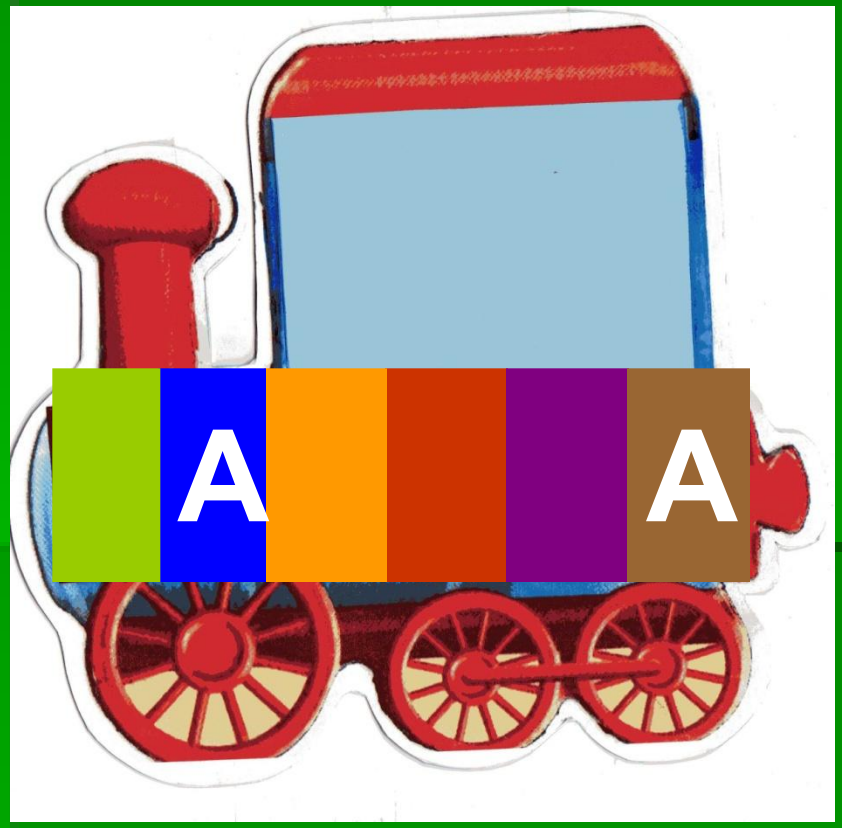

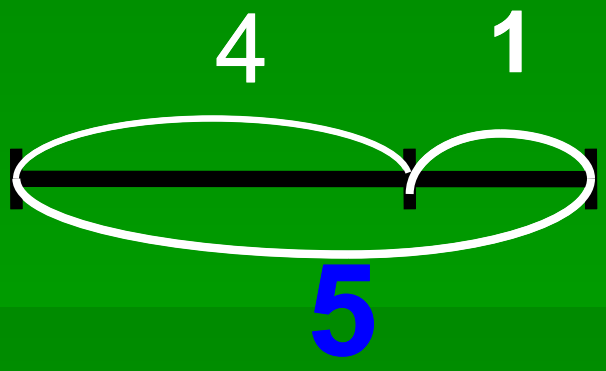

Думаем и отвечаем

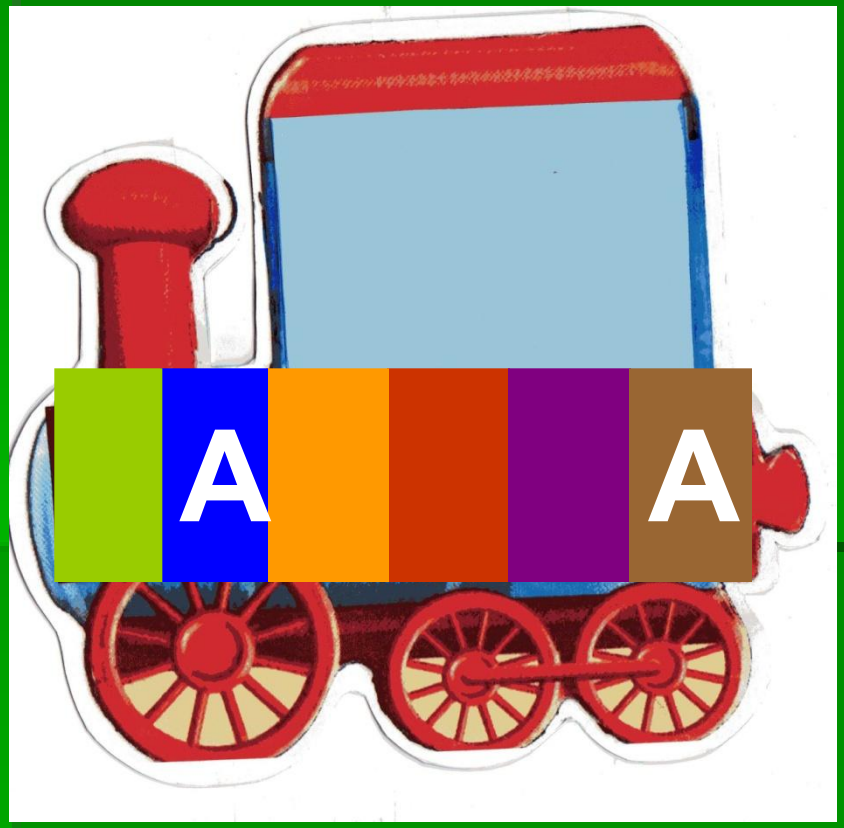

часть –

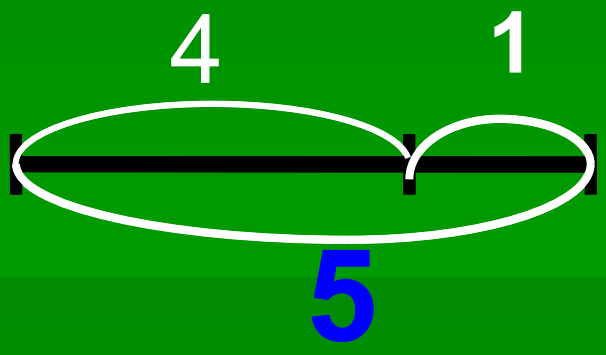

Думаем и отвечаем

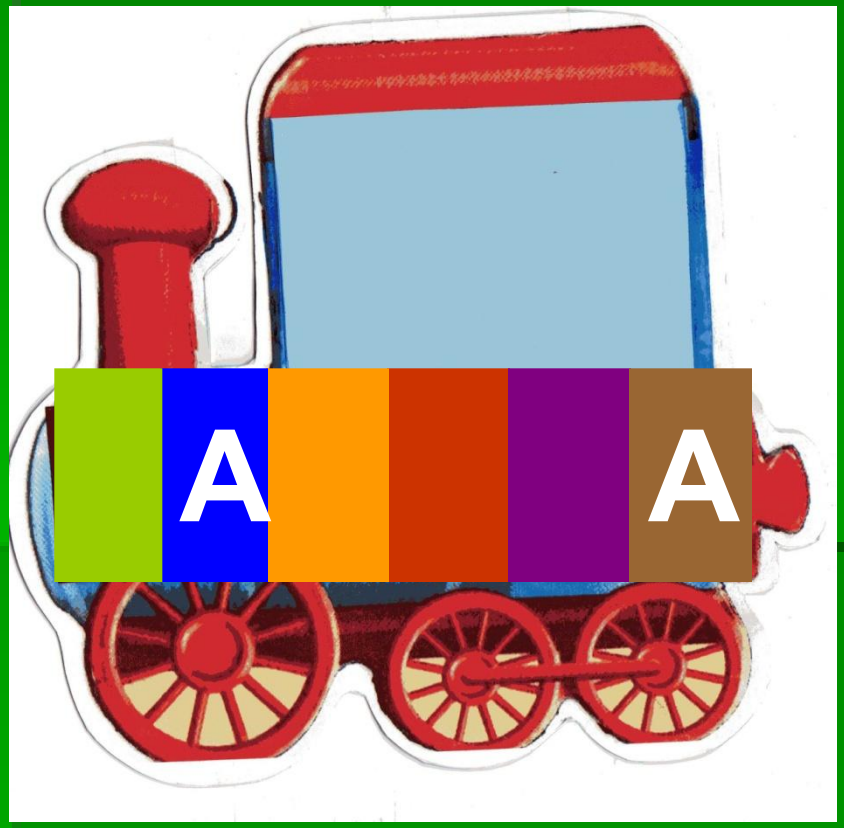

часть —

часть —

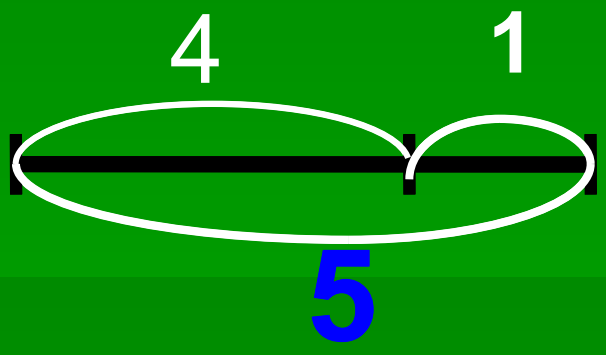

Правильный ответ

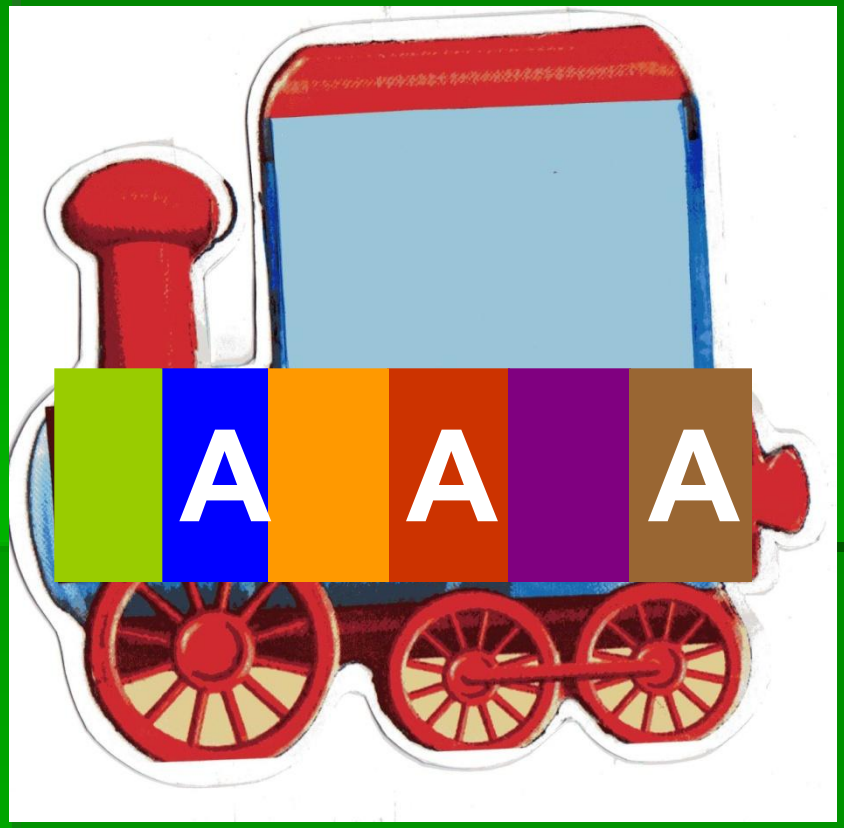

часть —

часть —

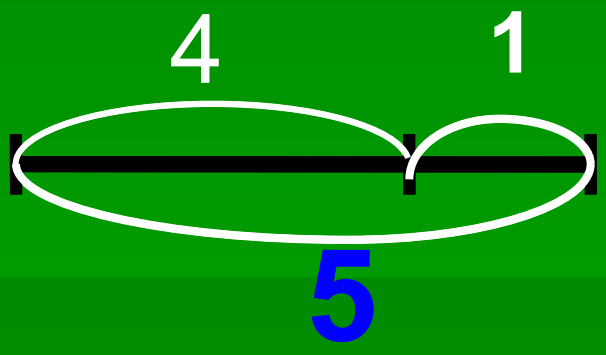

целое +

Задание 4

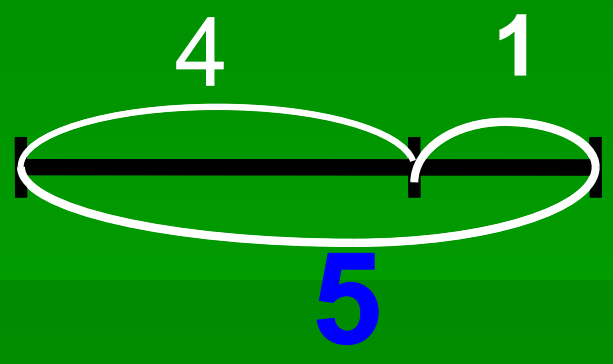

4 + 1 = 5

5 – 1 = 4

1 + 4 = 5

5 - 4 = 1

часть —

часть —

целое +

Правильный ответ

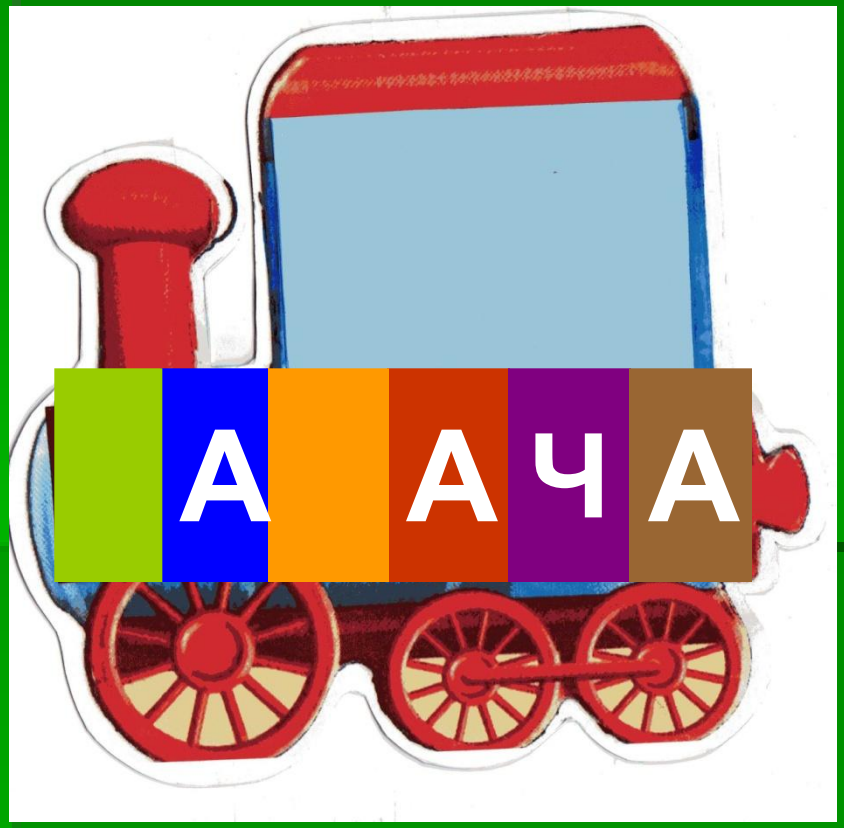

Часть находится вычитанием (-)

Целое находится сложением (+)

Задание 5

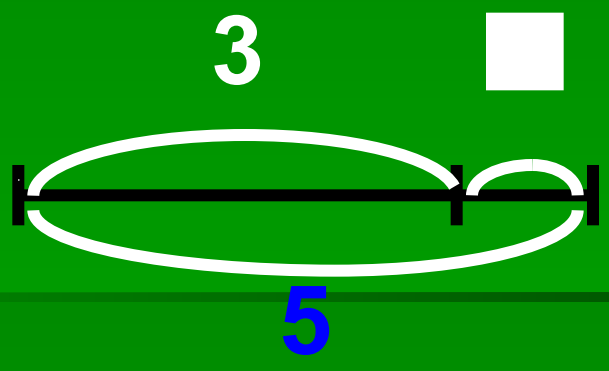

3 + 2 = 5

2 + 3 = 5

5 – 2 = 3

5 – 3 = 2

Думаем и отвечаем

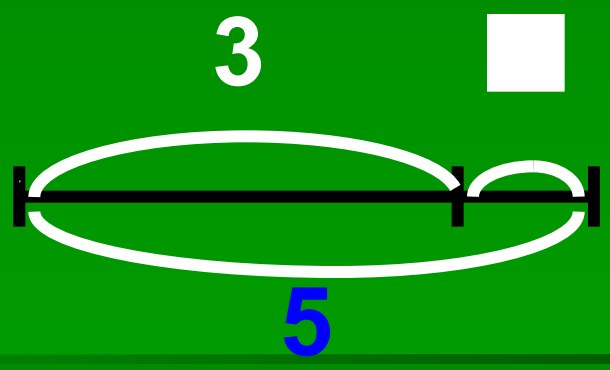

2 + 3 = 5

5 – 2 = 3

5 – 3 = 2

Думаем и отвечаем

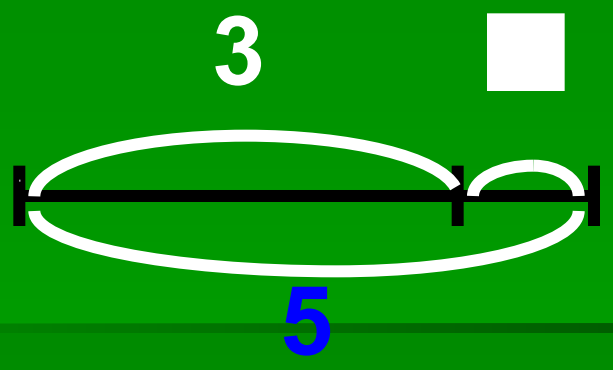

5 – 2 = 3

5 – 3 = 2

Правильный ответ

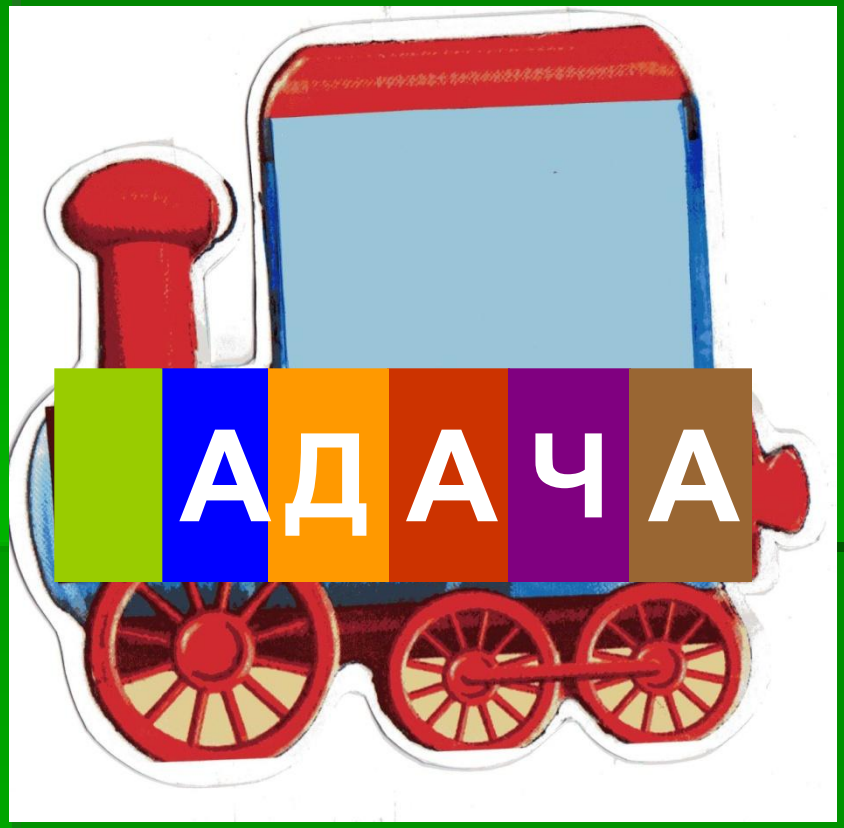

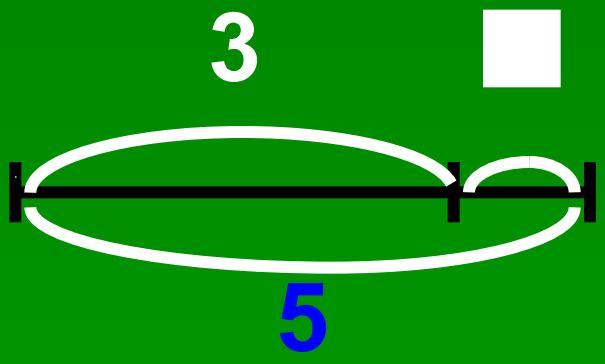

5 – 3 = 2

Задание 6

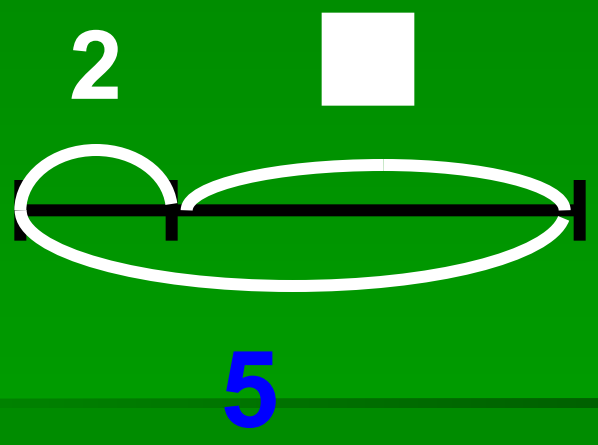

3 + 2 = 5

2 + 3 = 5

5 – 2 = 3

5 – 3 = 2

Задание 6

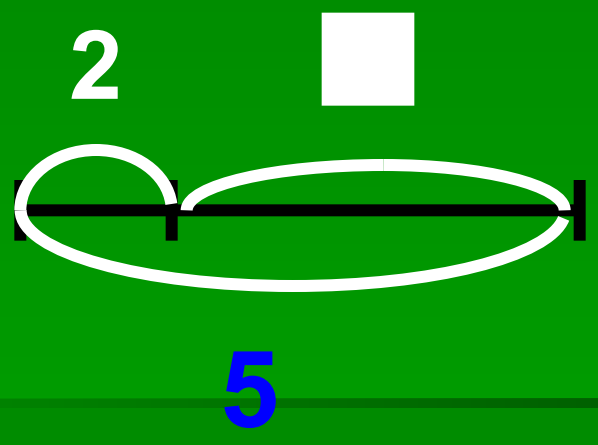

2 + 3 = 5

5 – 2 = 3

5 – 3 = 2

Задание 6

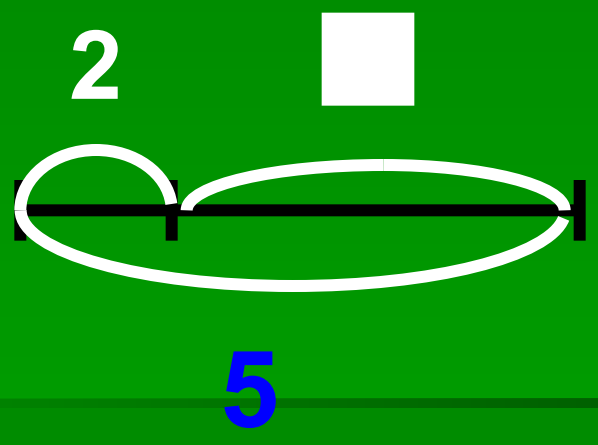

5 – 2 = 3

5 – 3 = 2

Задание 6

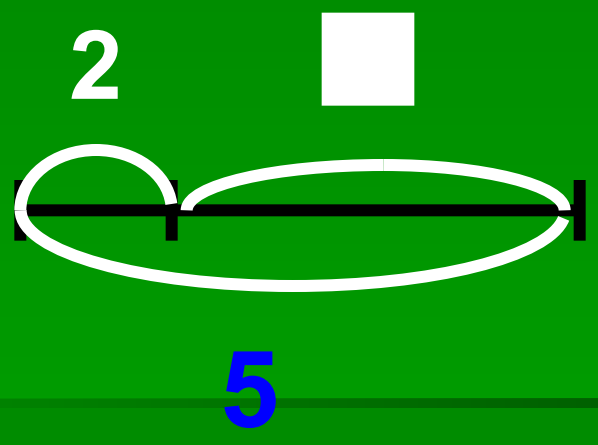

5 – 2 = 3

Правильный ответ

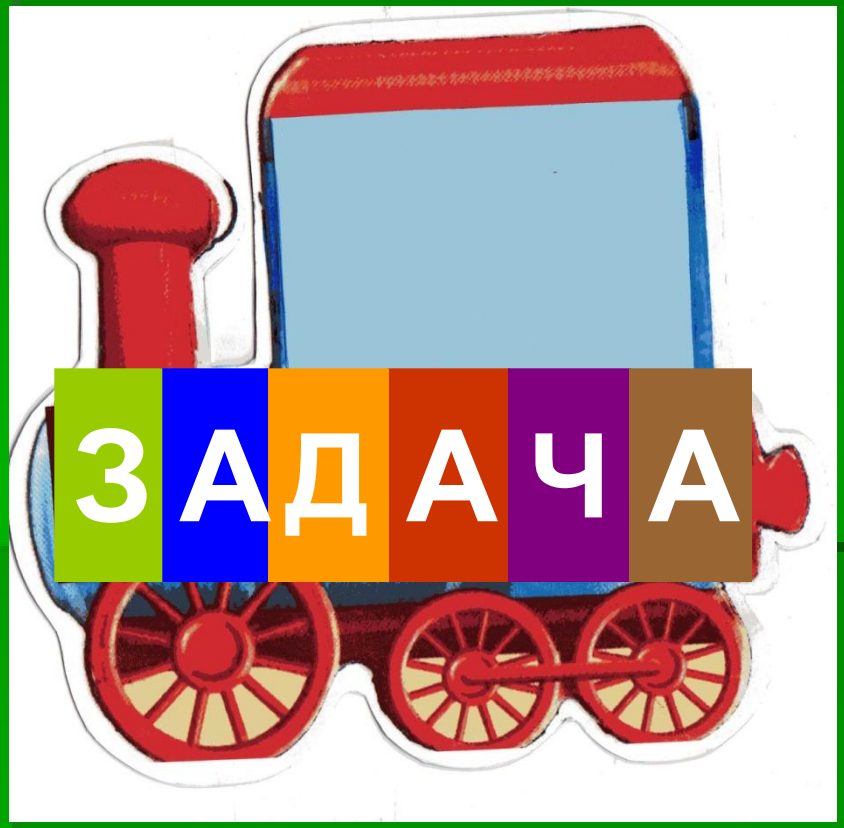

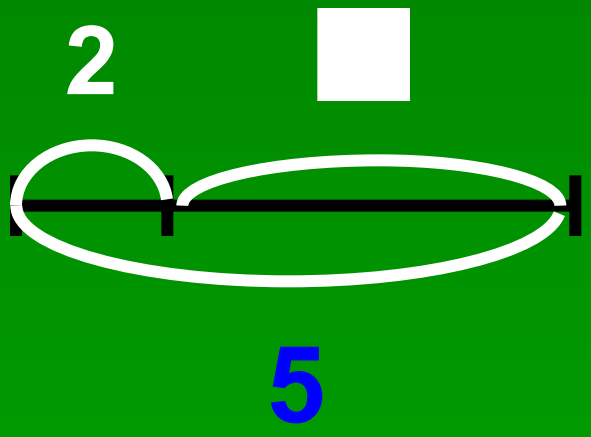

5 – 2 = 3

Тема урока

задача

Две важные детали

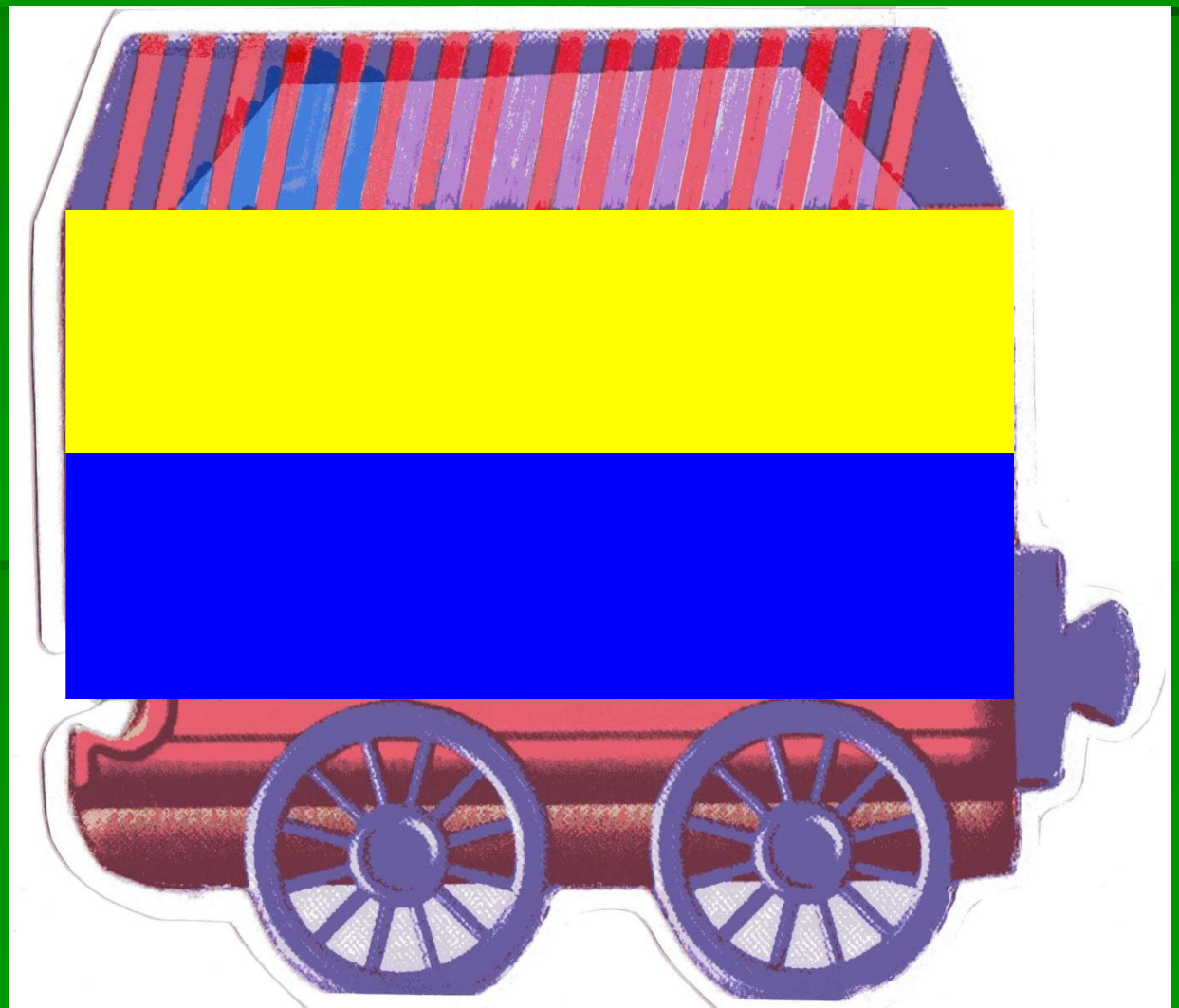

Две важные детали

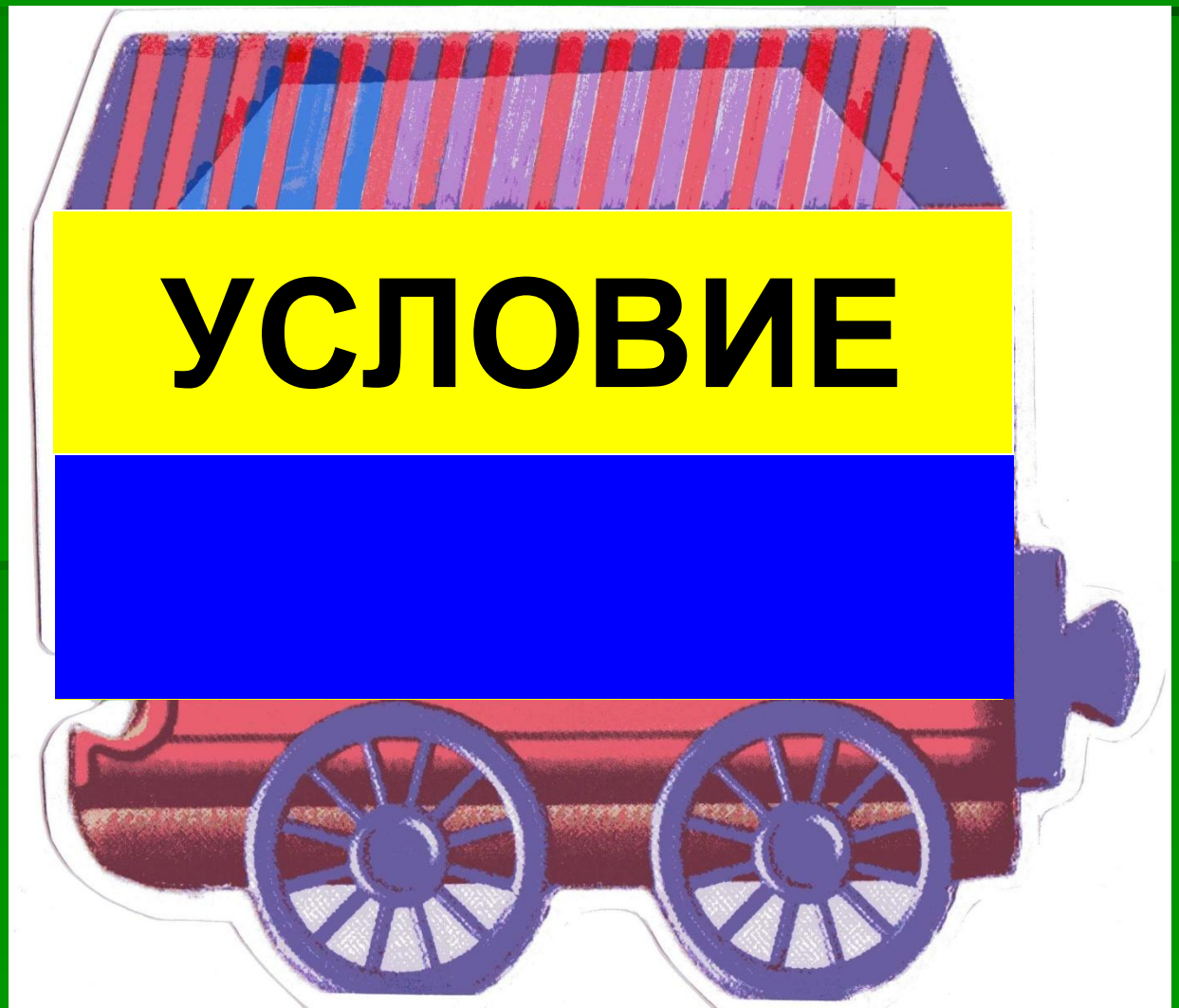

Две важные детали

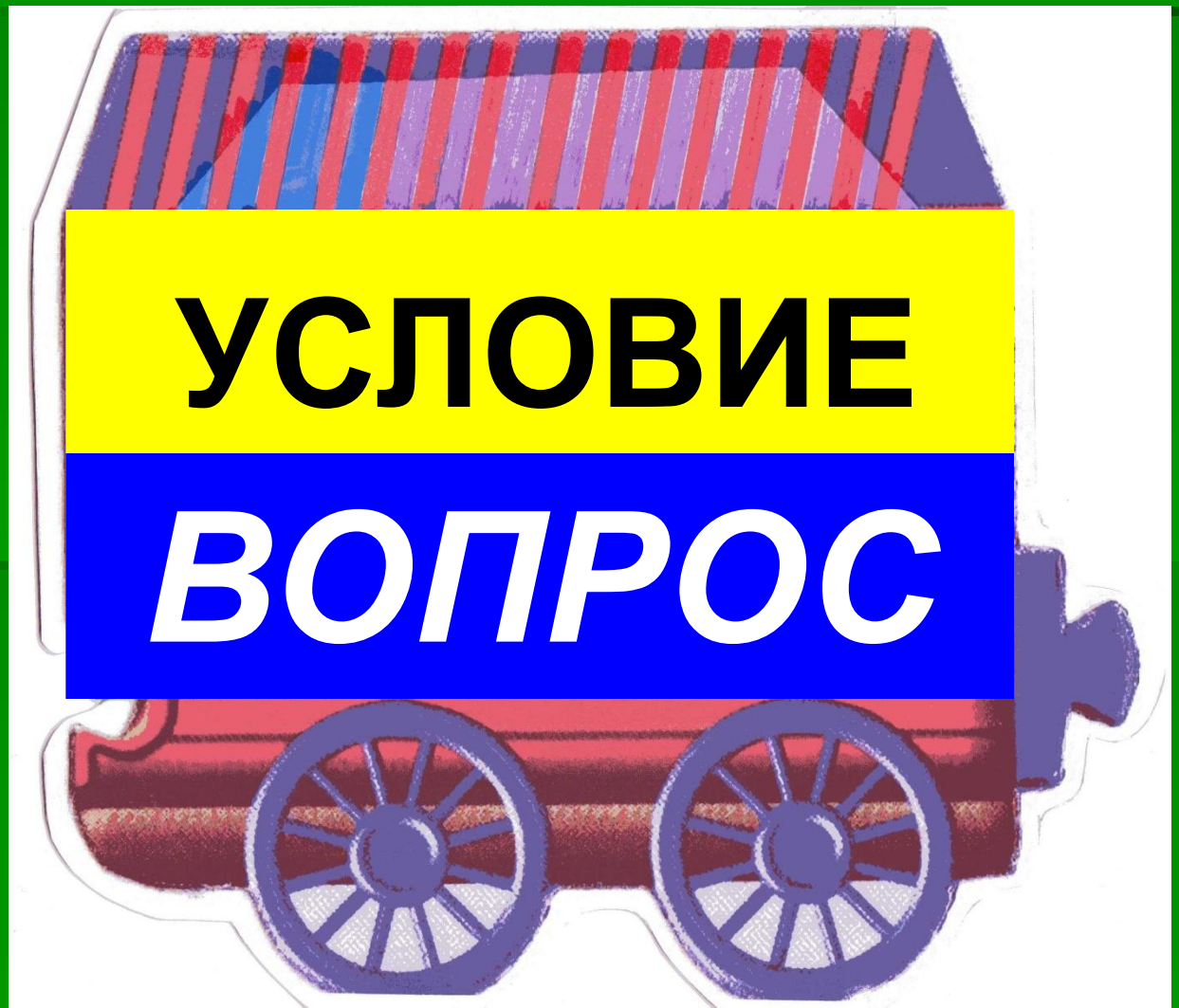

Решить задачу – это…

вопрос

задачи

на

ответить

В каком случае можно ответить на вопрос задачи ?

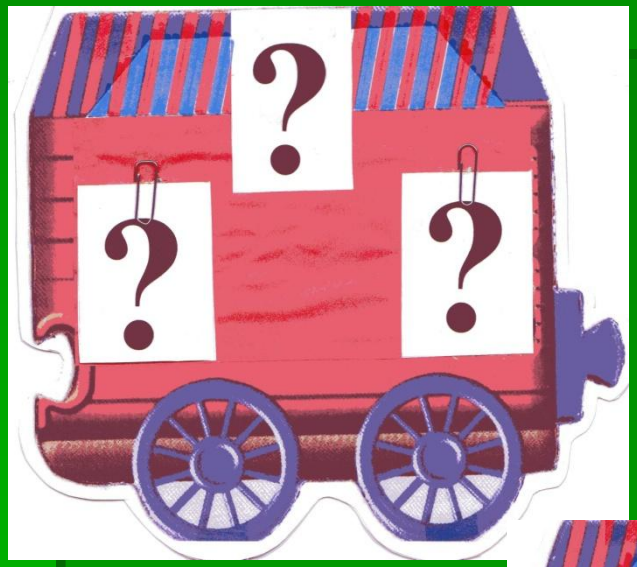

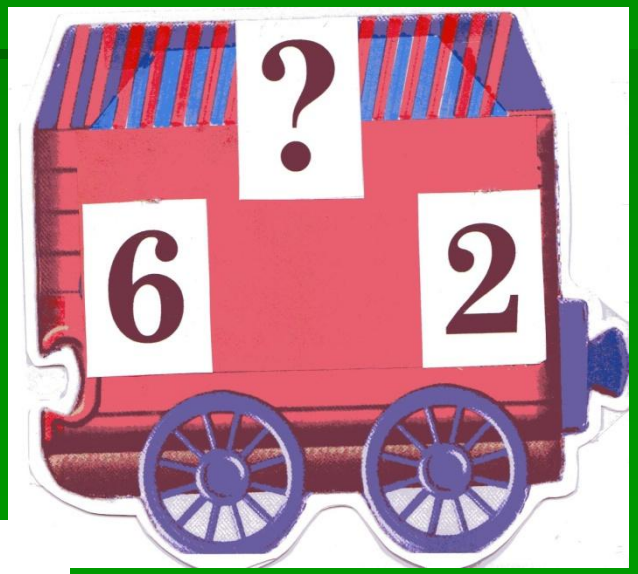

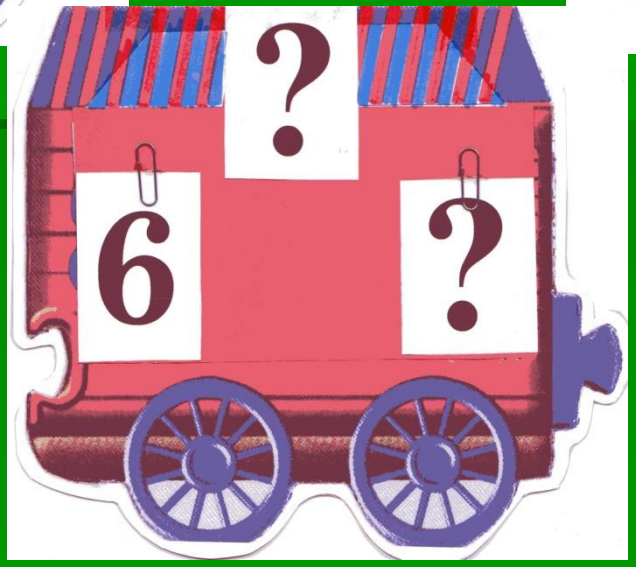

Правильный ответ

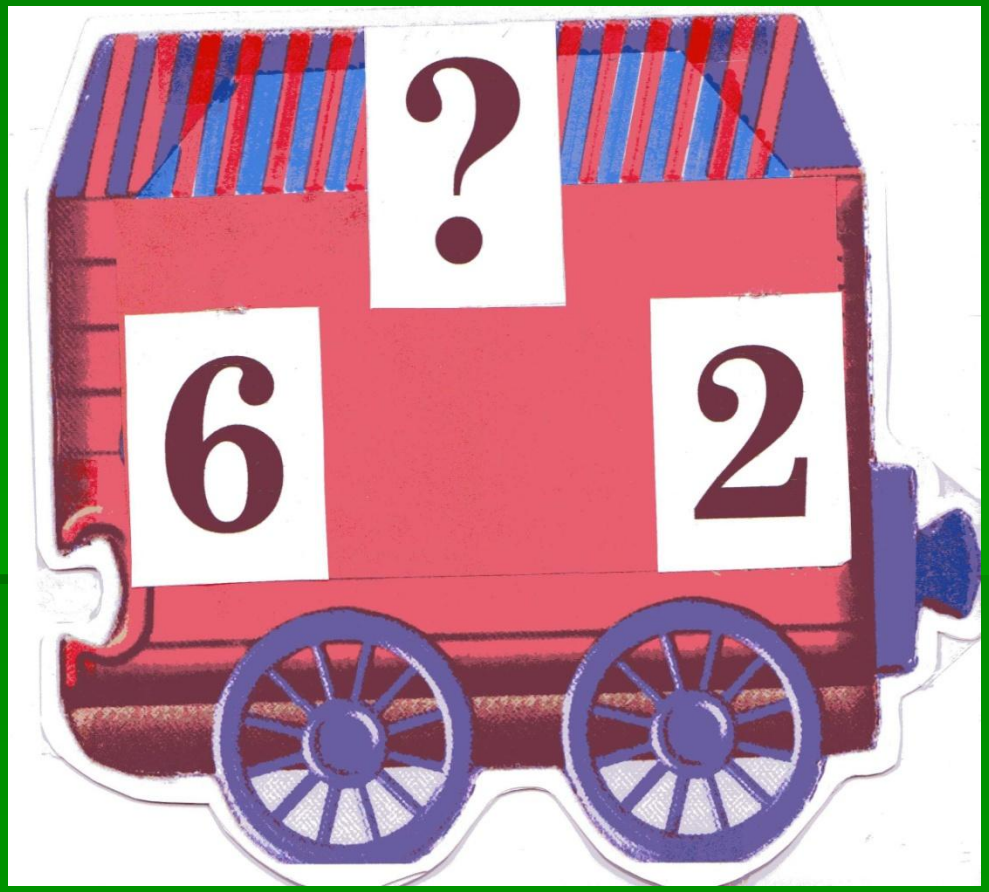

Учимся решать задачу

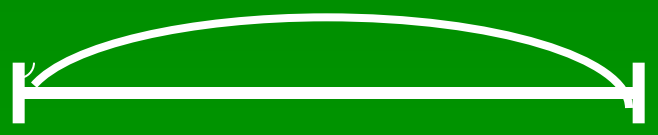

6 к.

Учимся решать задачу

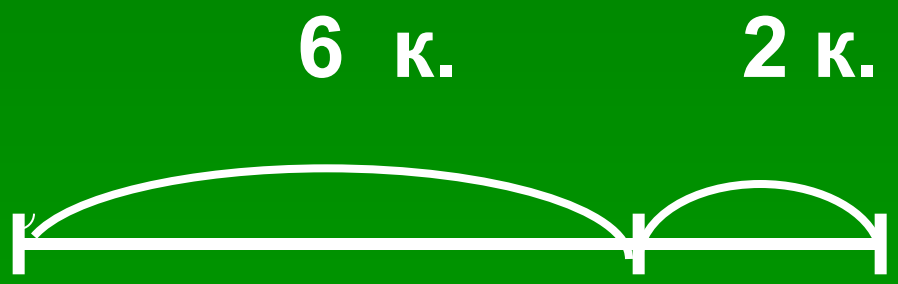

Учимся решать задачу

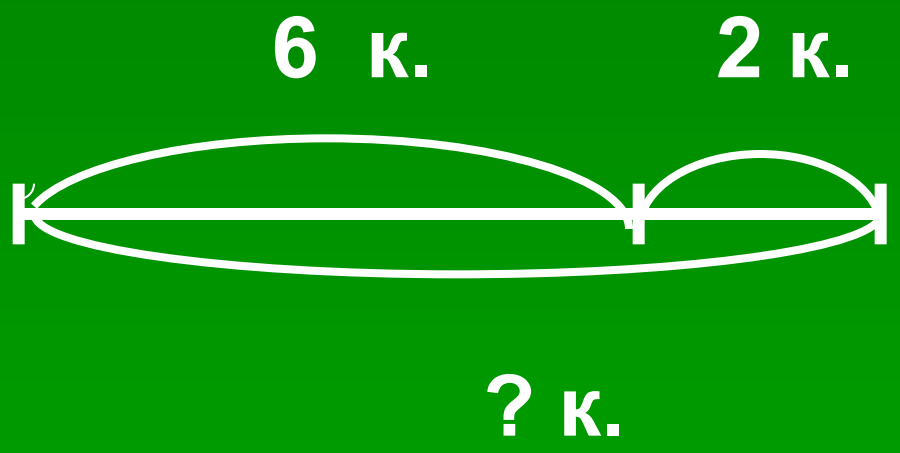

Учимся решать задачу

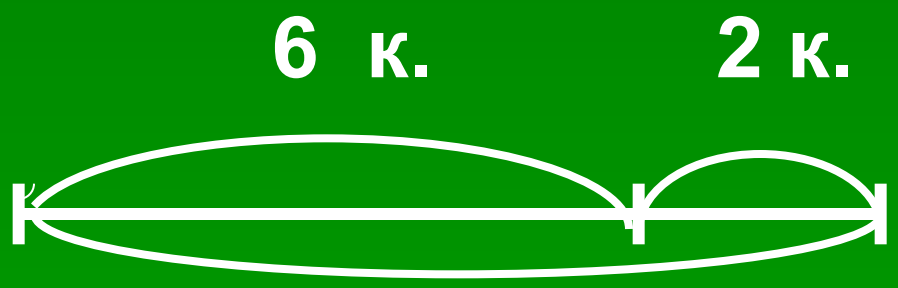

? к. +

Учимся решать задачу

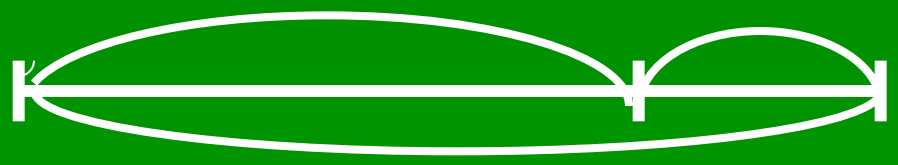

6 к. 2 к.

? к. +

6 + 2 = 8 (к.)

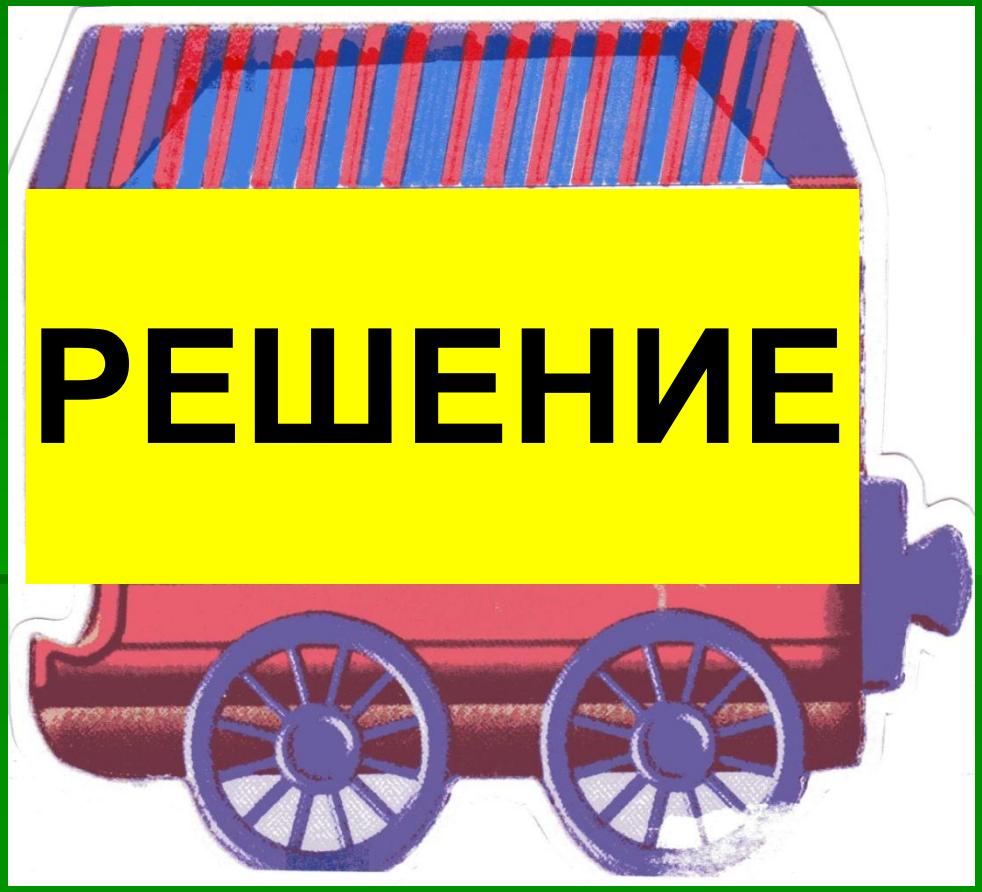
РЕШЕНИЕ

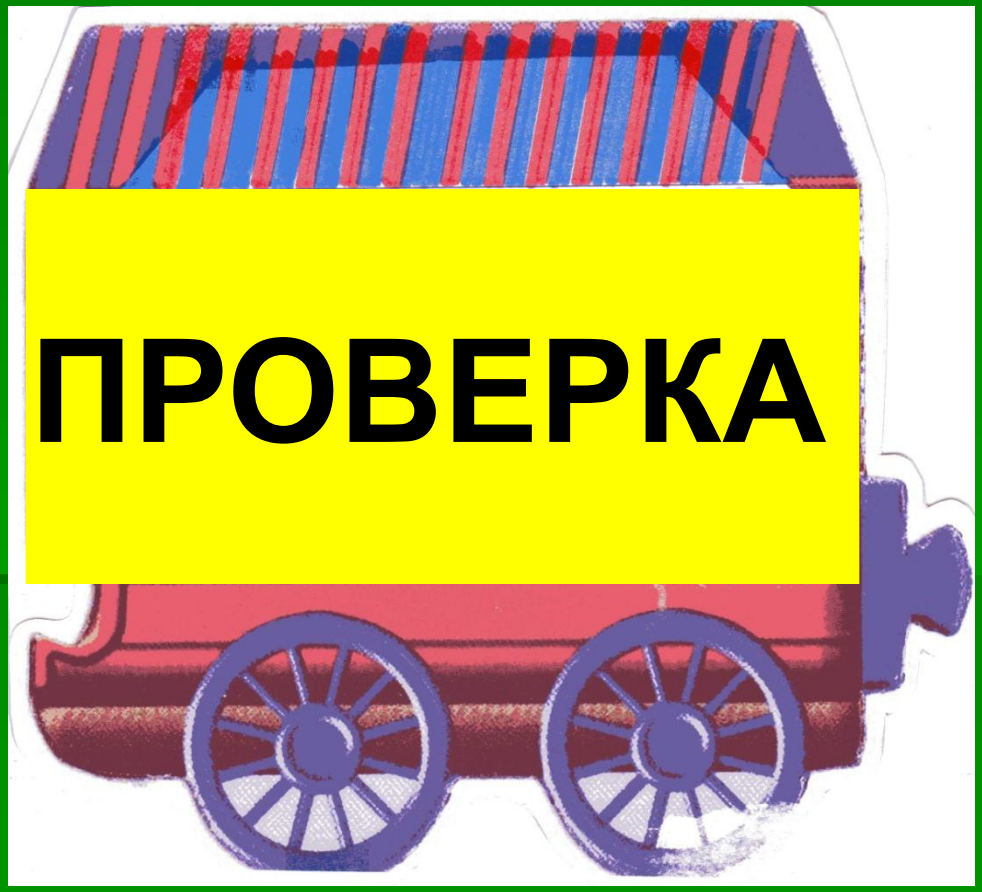
ПРОВЕРКА

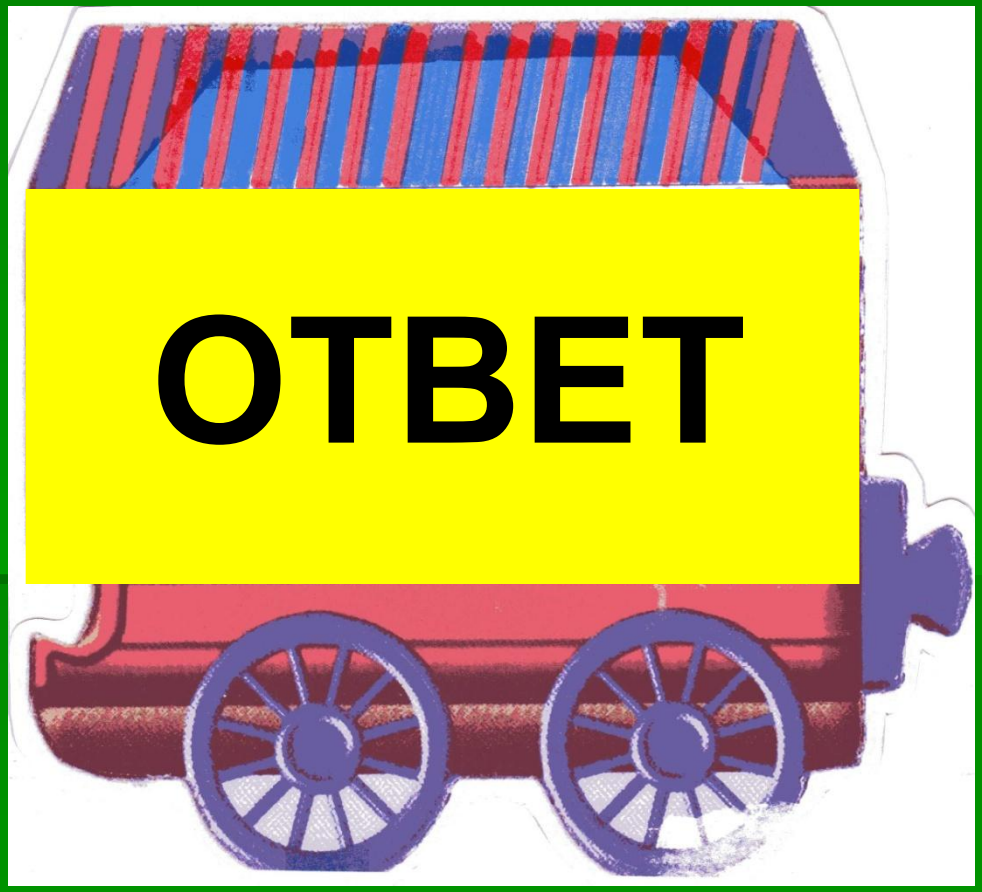
ОТВЕТ

Учимся решать задачу

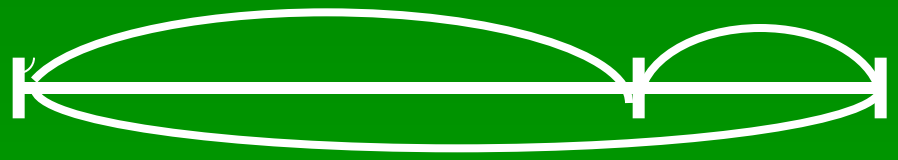

6 к. 2 к.

? к. +

6 + 2 = 8 (к.)

8 (к.)

Все ли задачи решаются сложением ?

Задача № 2

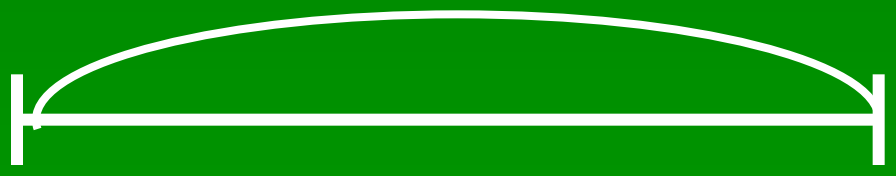

6 к.

Задача № 2

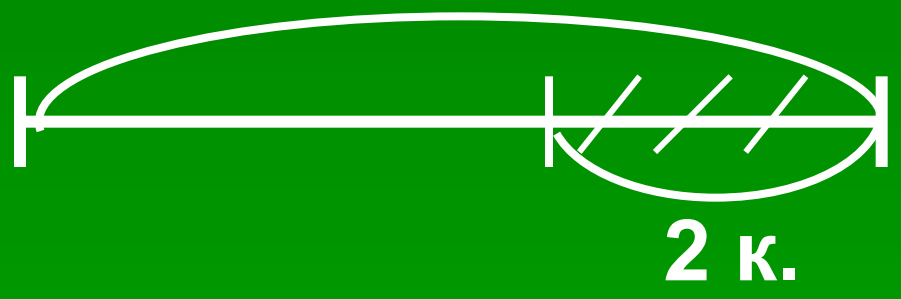

Задача № 2

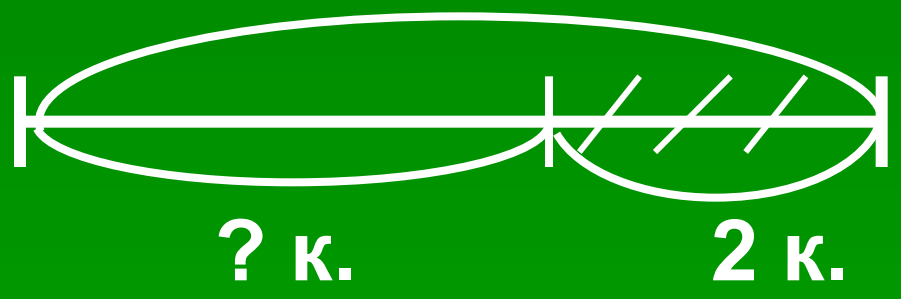

Задача № 2

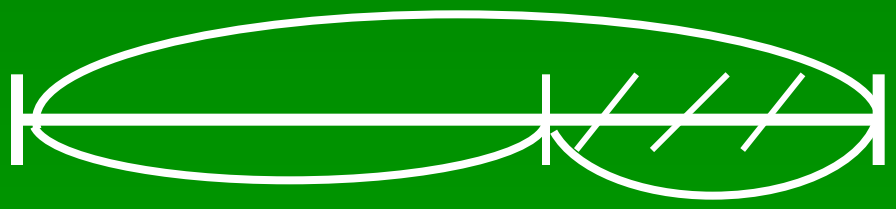

6 к.

? к. -- 2 к.

Задача № 2

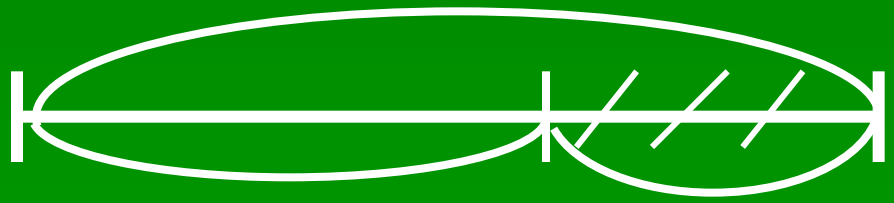

6 к.

? к. 2 к.

6 – 2 = 4 (к.)

Задача № 2

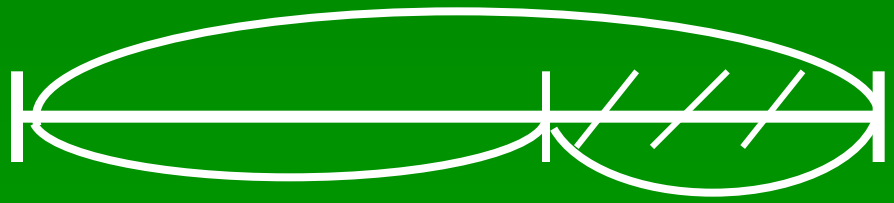

6 к.

? к. 2 к.

6 – 2 = 4 (к.)

4 (к.)

Повторим изученное

задача

Две важные детали

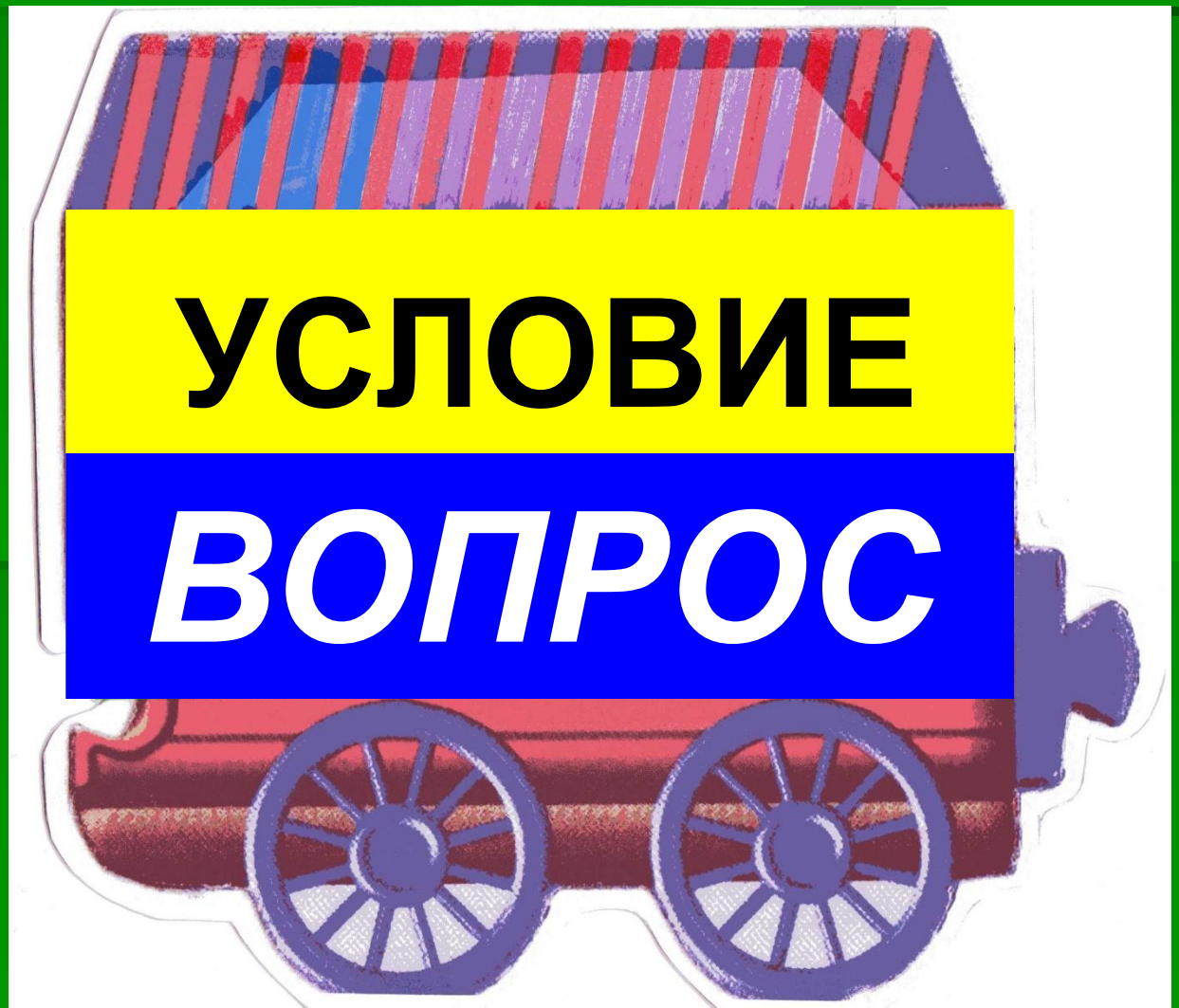

Для решения нужны два числа

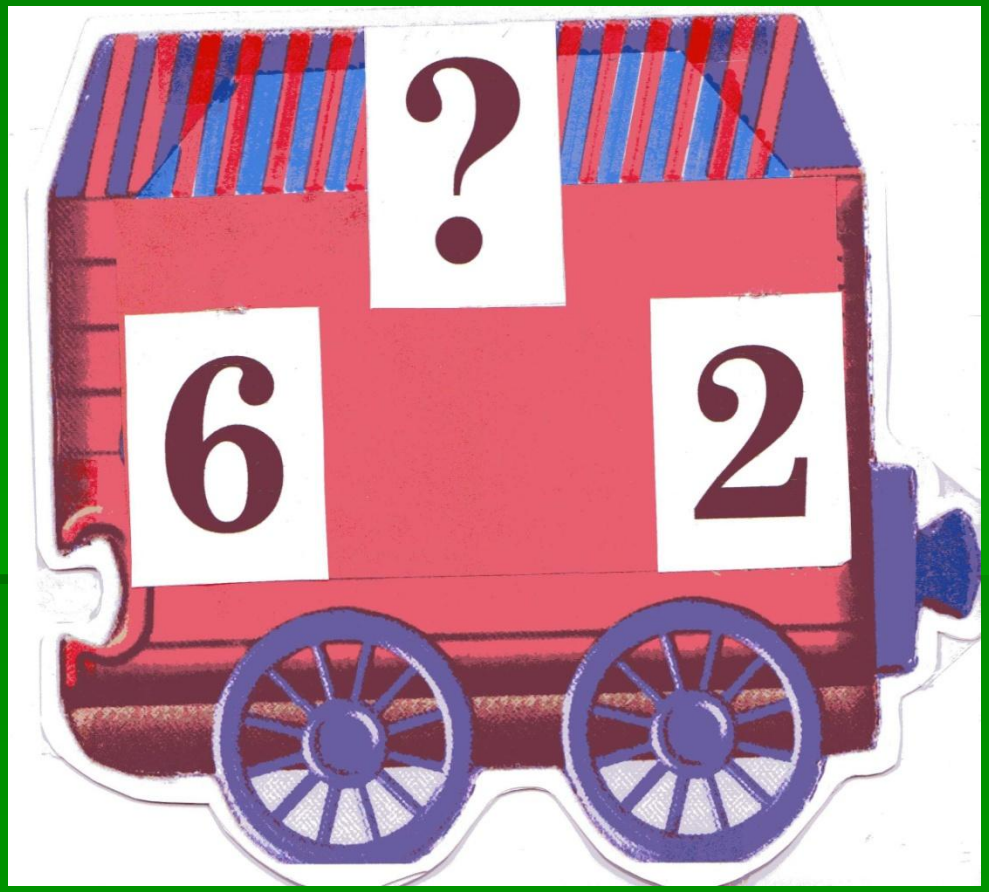

Выбираем действие.
Находим целое + ,часть -

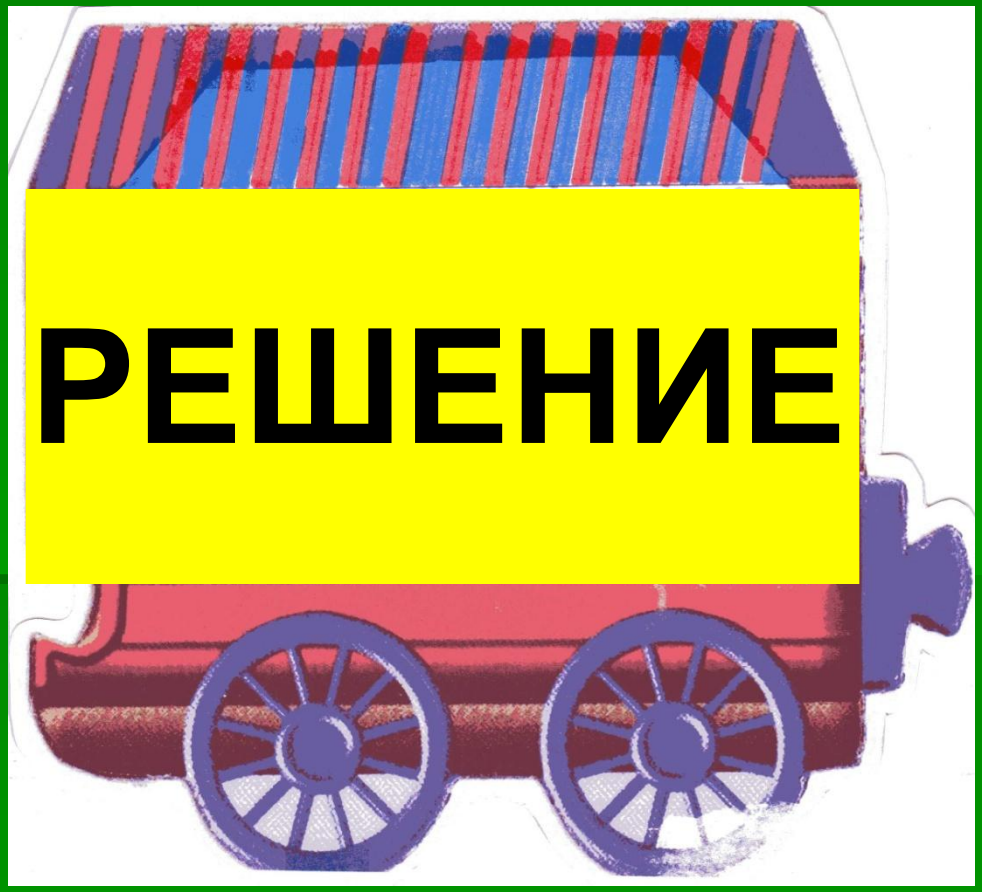

Какое число должны получить : меньше или больше ?

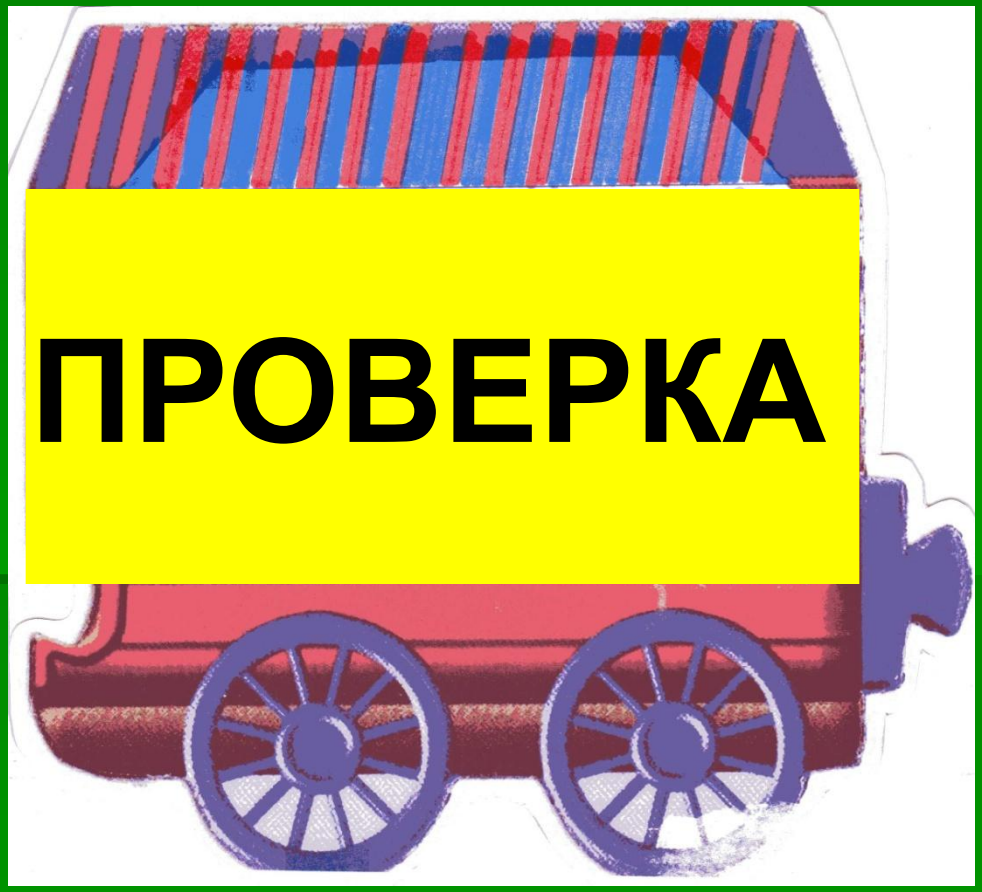

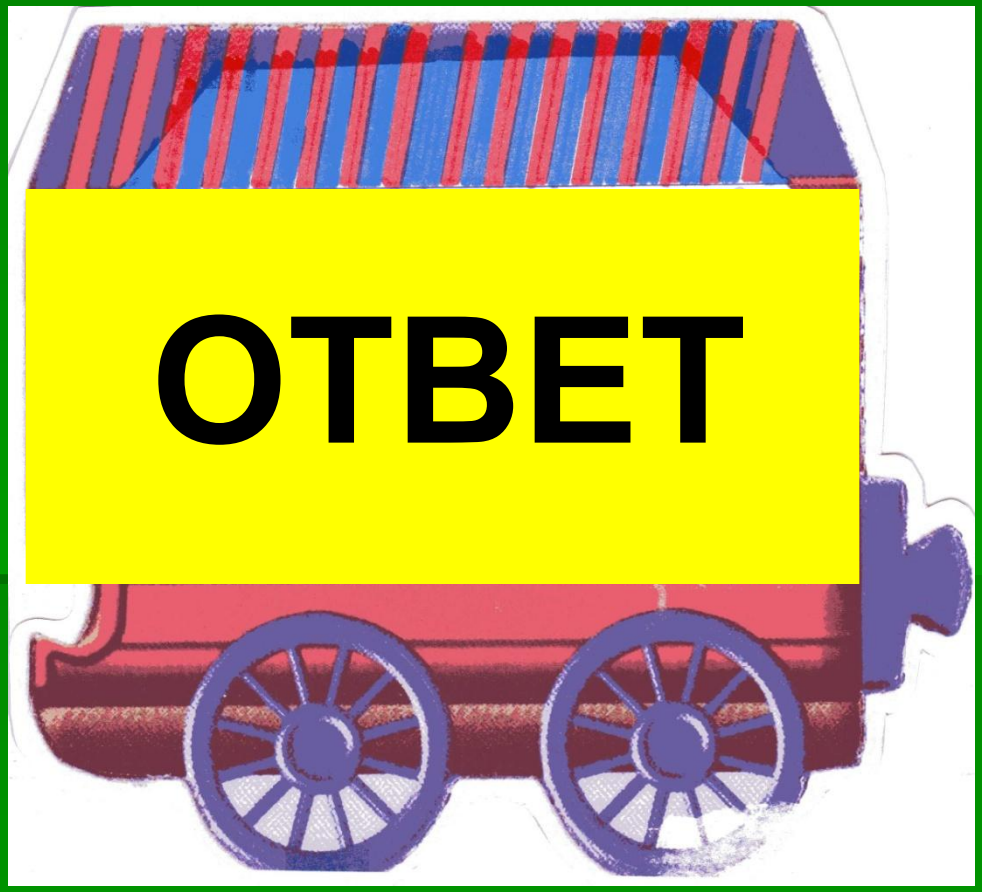
ОТВЕТ

Спасибо за урок !

Вы - молодцы!

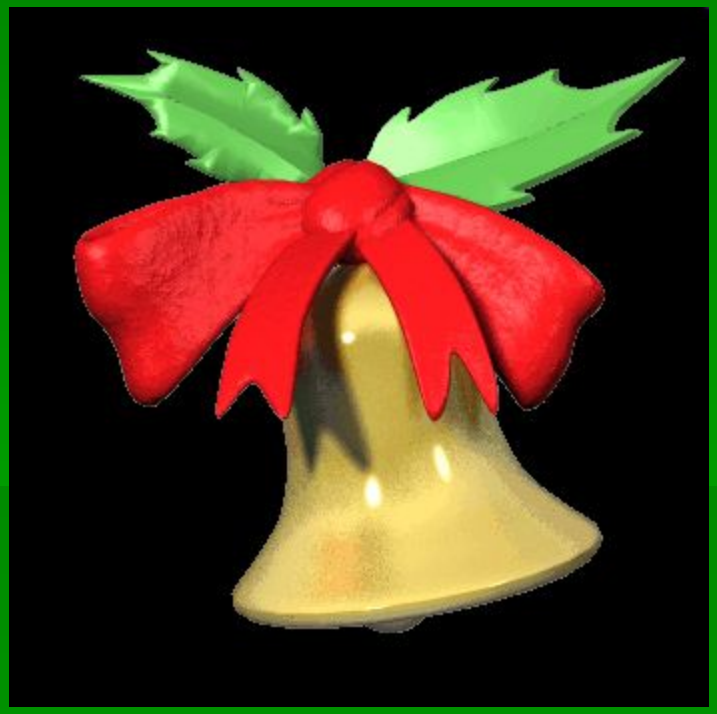