А знаете ли вы

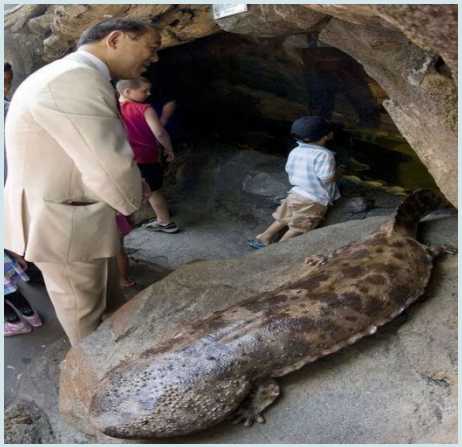

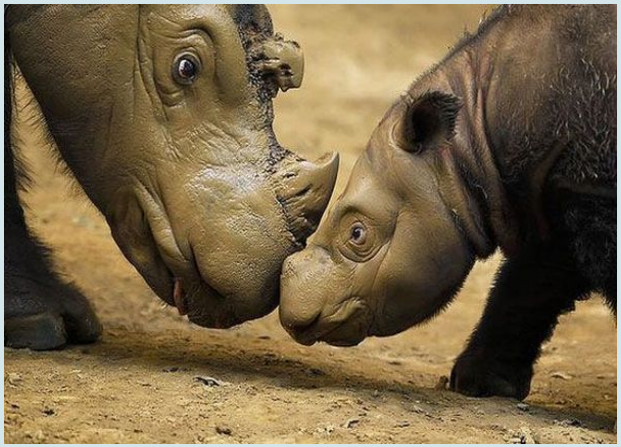

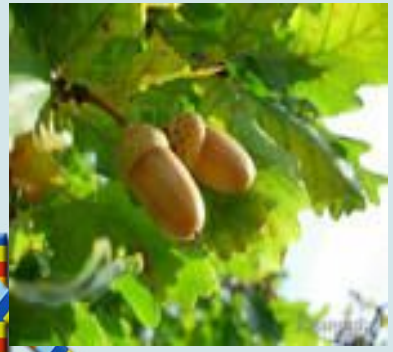

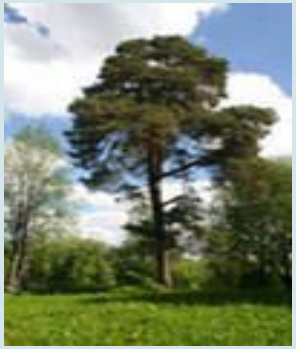

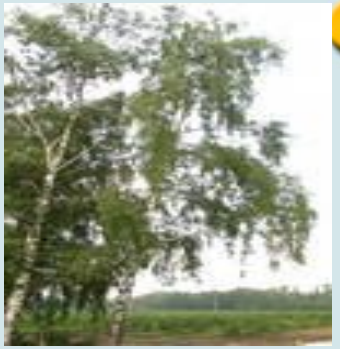

2 класс

Название и запись трехзначных чисел

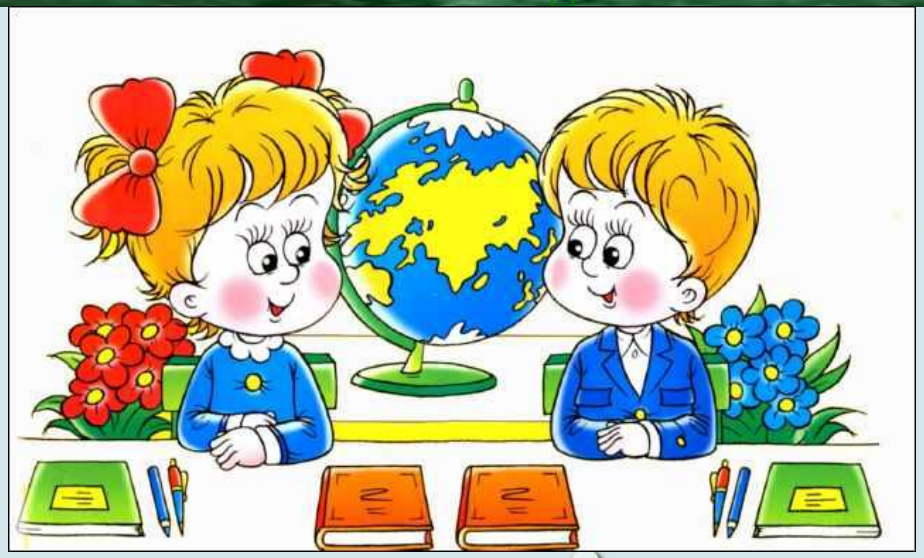

Устный счёт

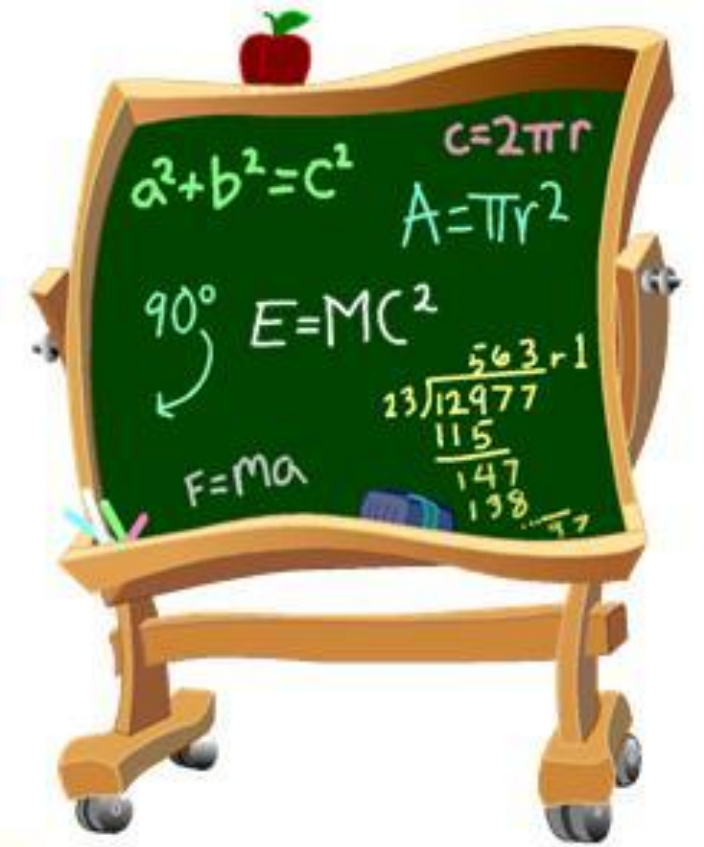

Сосчитай

от 358 до 362

от 711 до 705

Назови последущее числа

579

699

Назови предыдущее числа

420

900

Прочитай числа:

237 750 906

Сколько сотен, десятков, единиц?

Назови число, в котором

4 сотни, 5 единиц

7 сотен, 6 десятков

3 сотни, 4 десятка, 2 единицы

Сравни числа:

36 ☐ 201

111 ☐ 9

430 ☐ 408

216 ☐ 629

Запиши цифрами числа:

двести девяносто четыре

четыреста двадцать три

пятьсот шестьдесят

триста восемь

сто семьдесят девять

Составь задачи

?

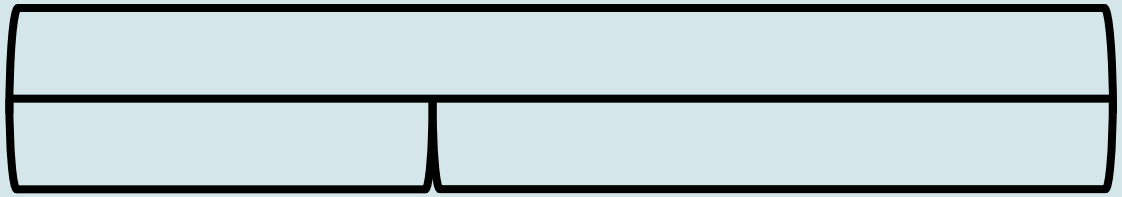

23 36

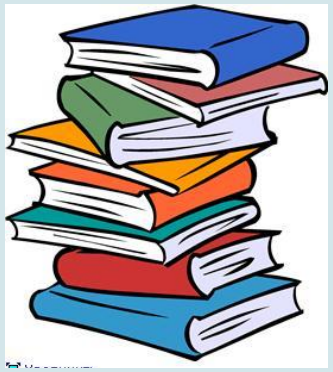

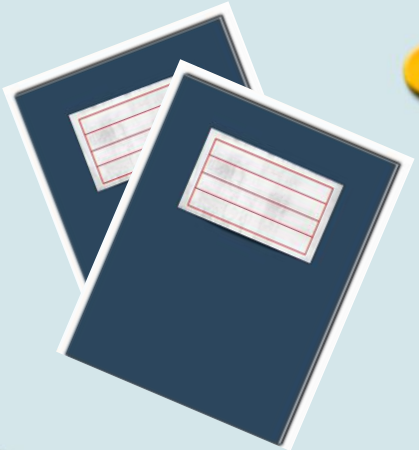

Составь задачи

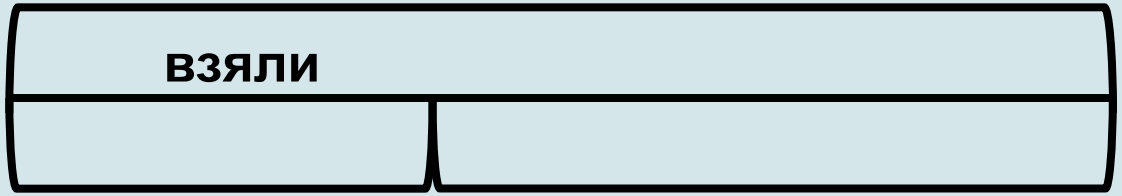

56 + 14

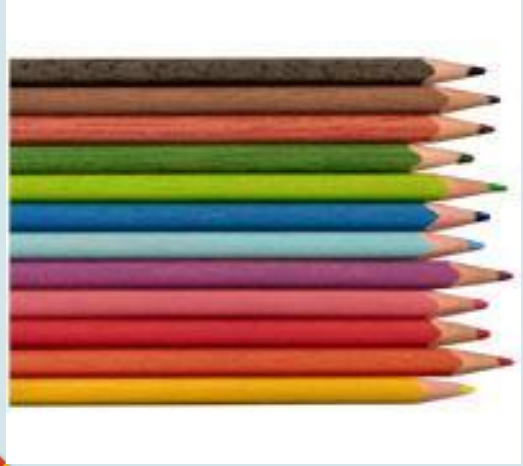

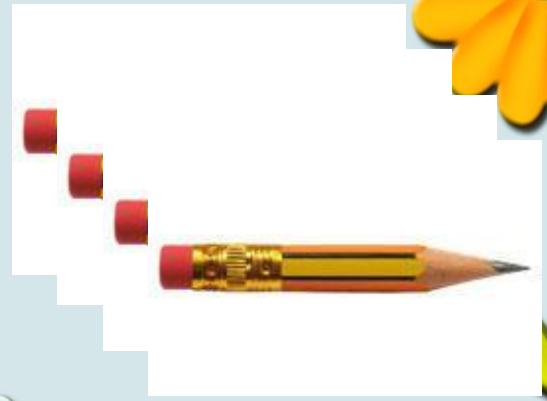

29 ?

Зарядка

Работа в тетради

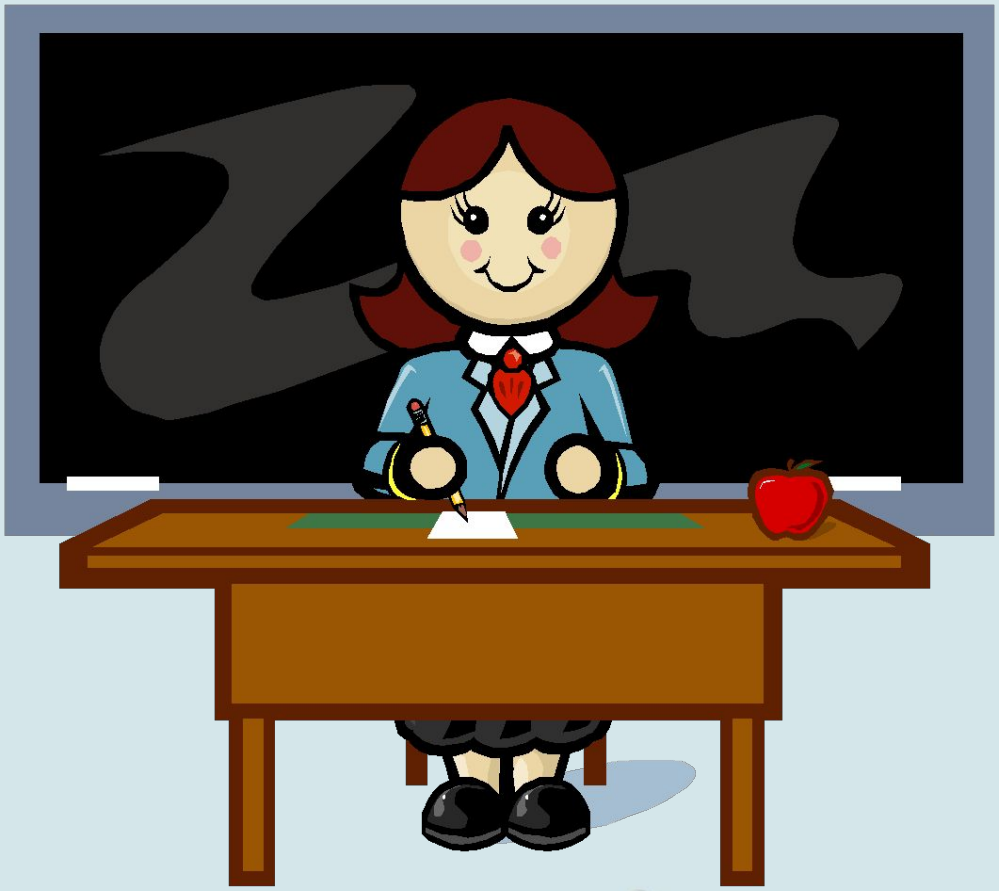

Продолжить цепочки

2,4,…

200, 400,…

Самостоятельная работа

Сотни	Десятки	Единицы	Число
2	9	4	
4	2	3	
5	6	0	
3	0	8	
1	7	9	

Проверь себя

294,423,560,308,179

568= с д е = д е = е

904= с д е = д е = е

780= с д е = д е = е

Проверь себя

568= 5 с 6 д 8 е =56д8 е= 568е

904= 9 с 0д 4 е =90д 4е=904е

780= 7с 8д 0 е = 78д 0е=780е

В гирлянде 20 жёлтых лампочек, синих на 6 больше, а зелёных столько же, сколько жёлтых. Поставь вопрос и реши задачу.

Выбери схему к условию задачи

- а)

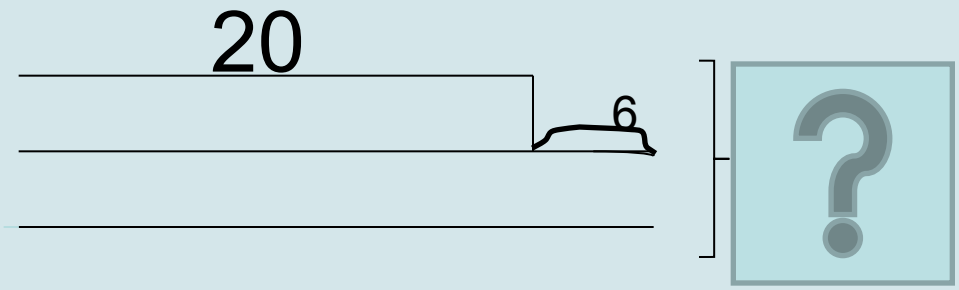

- б)

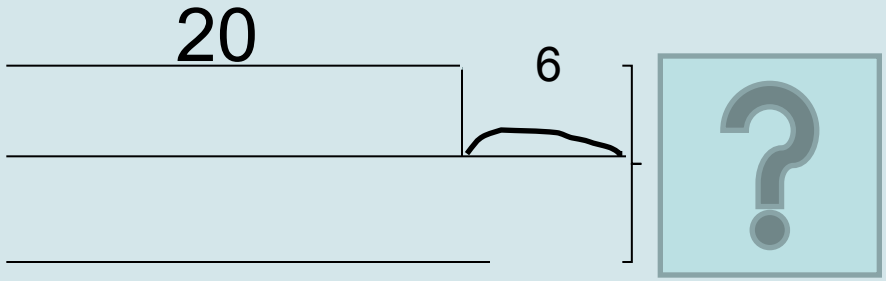

Молодцы!

Итог урока

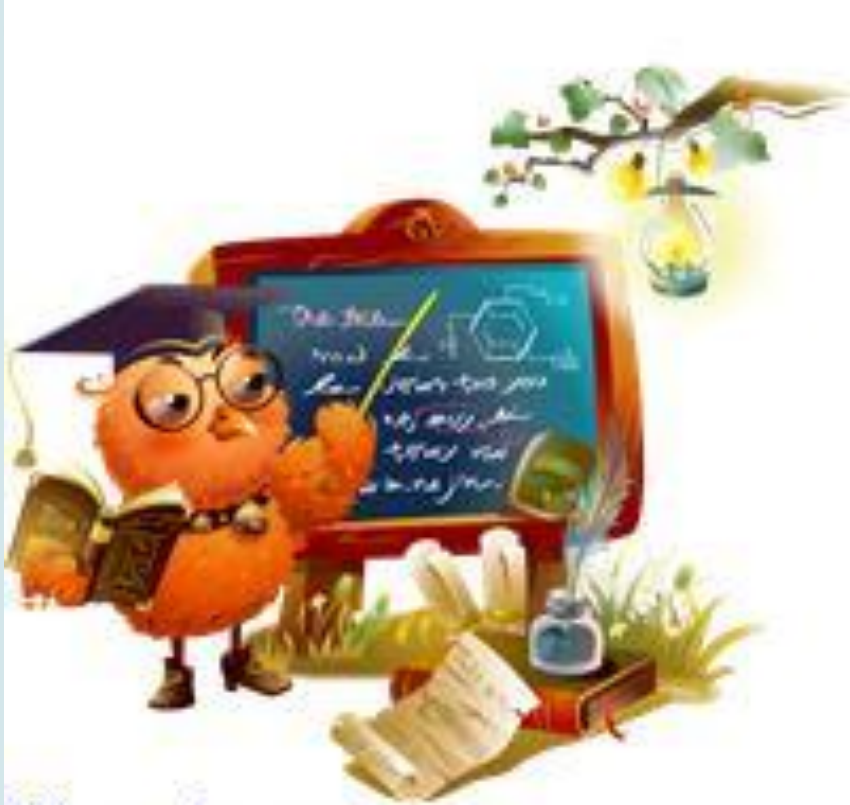