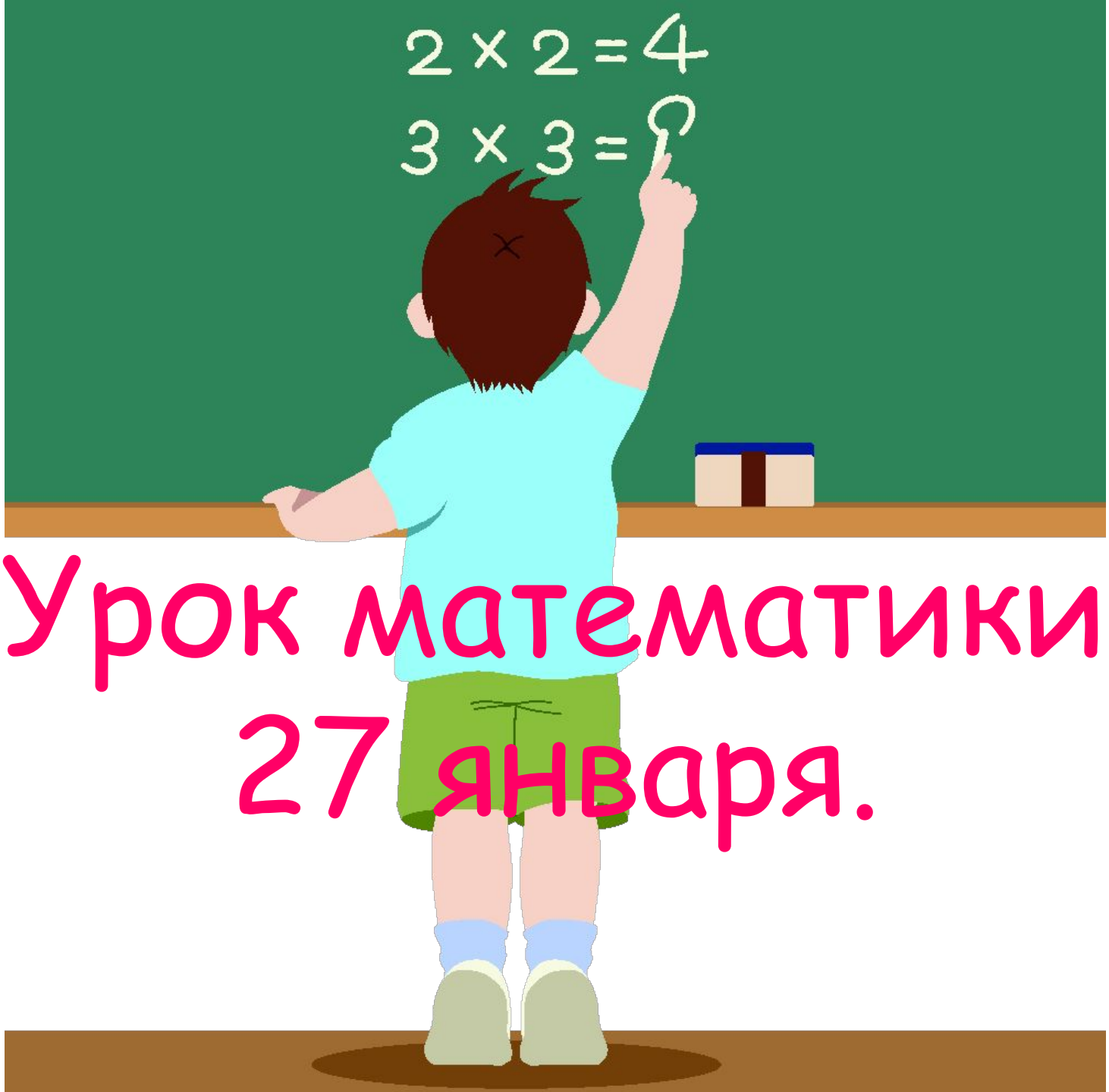

Урок математики 27 января.

Проверка домашнего задания

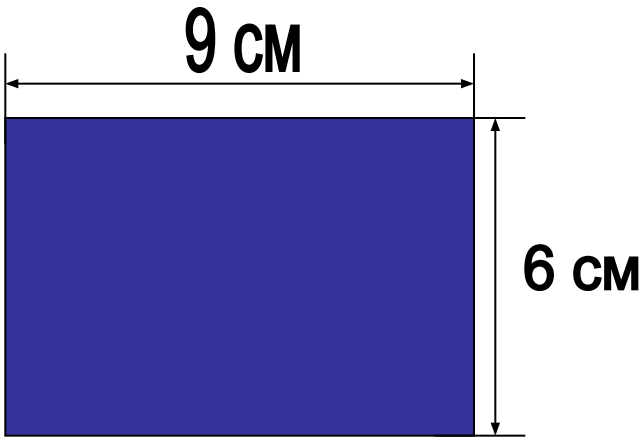

Дано:

а = см

в = см

Найти: Р = ? S = ?

Решение:

Р =

Р =

S =

S =

Ответ:

с				п
у	м	п		л
м	и	е		о
м	л	р		щ
а	л	и	с	а
	и	м	а	д
	м	е	н	ь
	е	т	т	
	т	р	и	
	р		м	
			е	
			т	
			р	

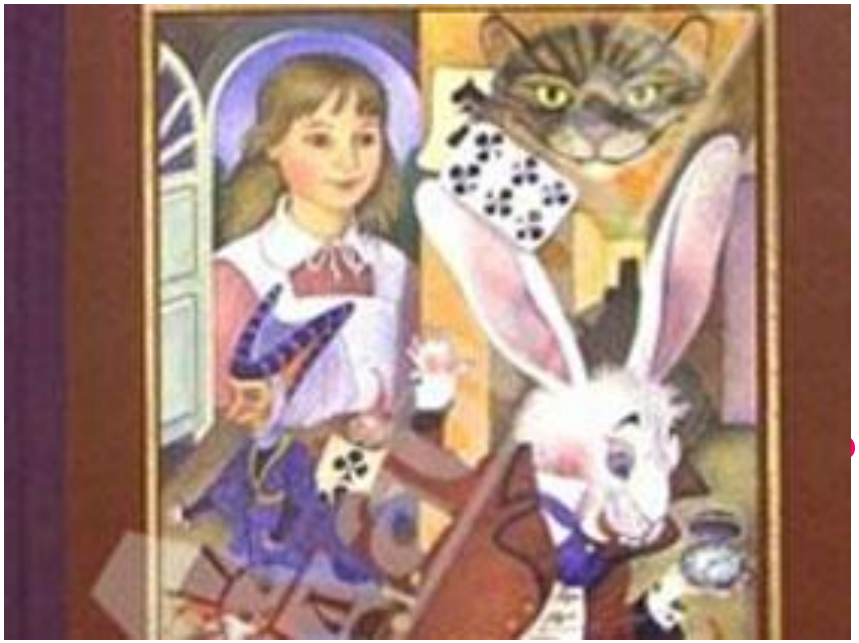

Приглашаем на чай!

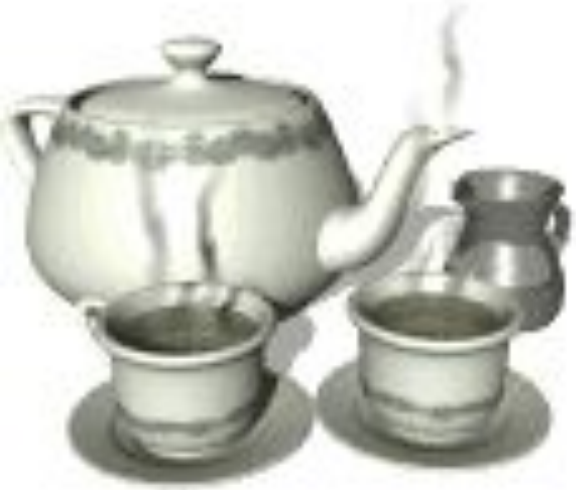

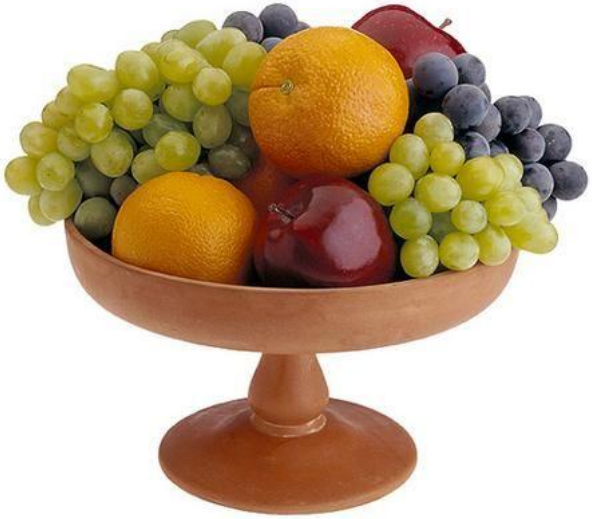

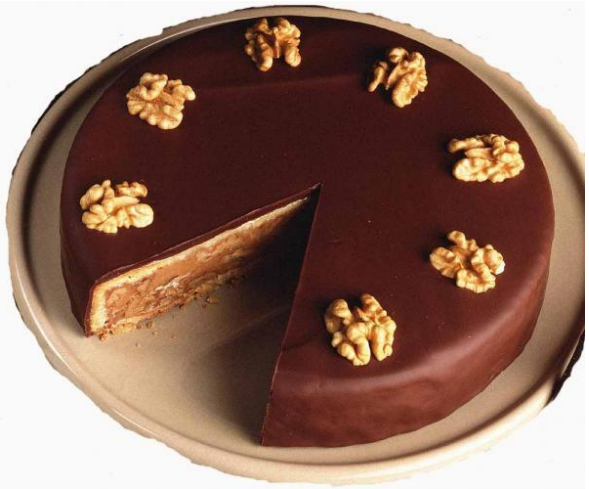

Разгадай шифр

4 - у

8 : 4

51 - п

75 - 24

27 - е

32 - а

3 · 9

92 - ь

81 : 9

9 - л

36 + 56

9 - и

64 : 8

8 - с

82 - к

0 · 4

12 - н

Апельсин

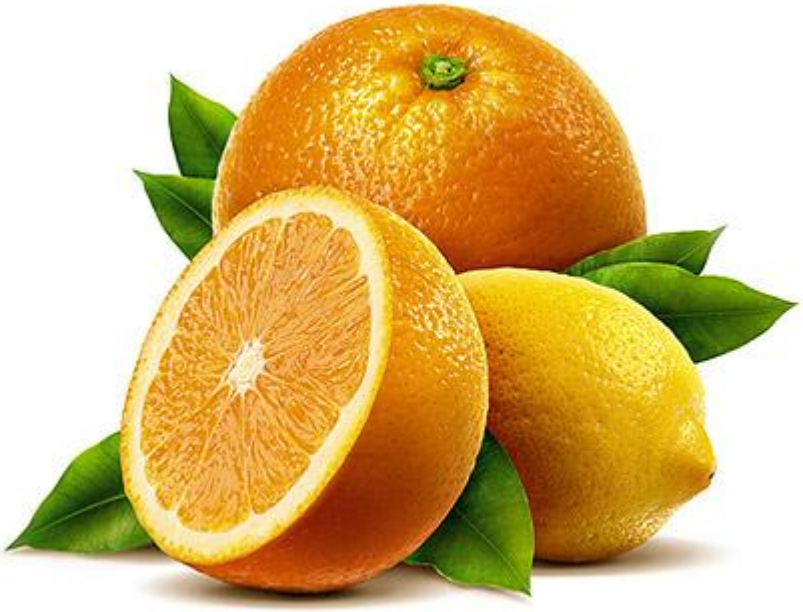

Тема урока:

«Доли»

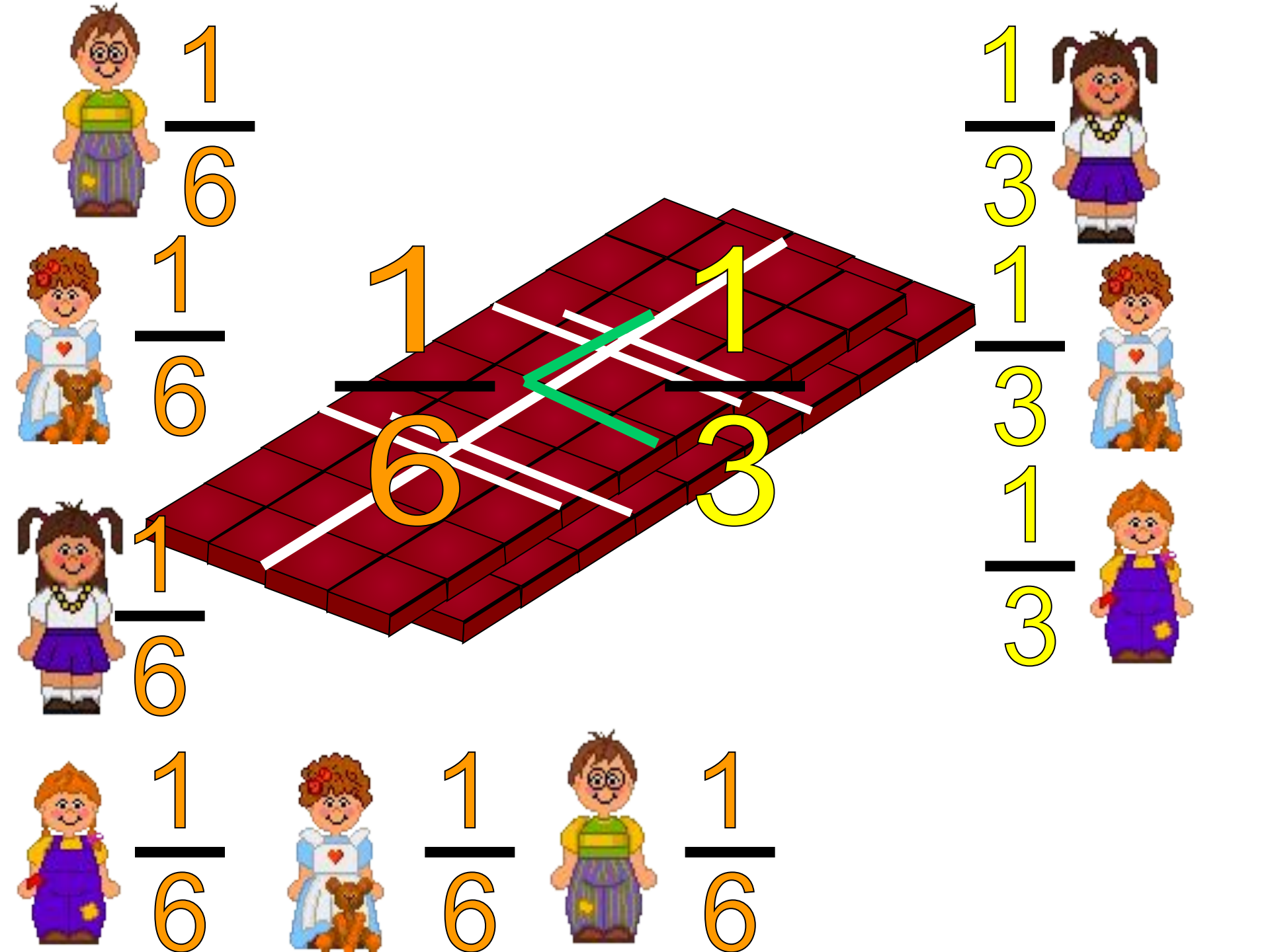

ЧИСЛИТЕЛЬ ЧИСЛИТЕЛЬ

$$\frac{1}{2} > \frac{1}{4}$$

ЗНАМЕНАТЕЛЬ ЗНАМЕНАТЕЛЬ

1/6
1/6
1/6
1/6
1/6
1/6
1/6
1/3
1/3
1/3
1/6 < 1/3

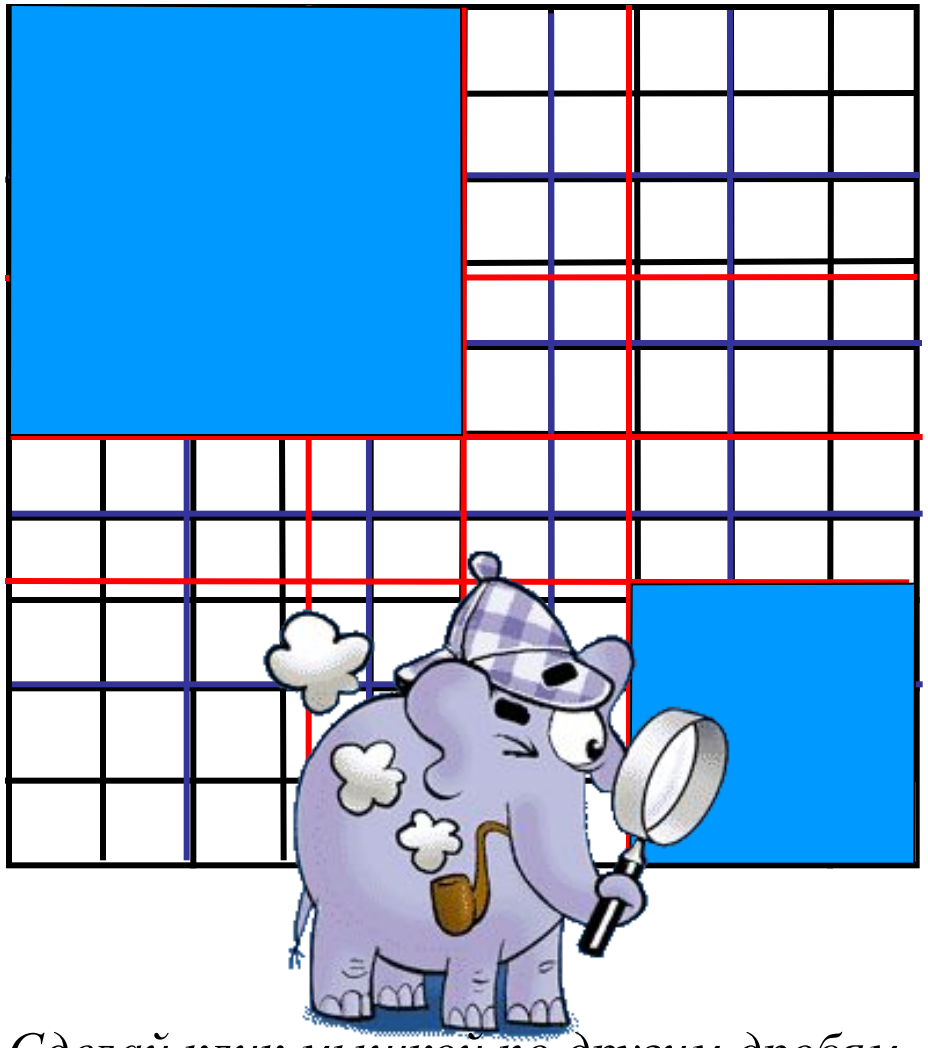

Какая доля самая маленькая?

$$\frac{1}{100}$$

Верно

$$\frac{1}{25}$$

$$\frac{1}{4}$$

$$\frac{1}{9}$$

Сделай клик мышкой по другим дробям.

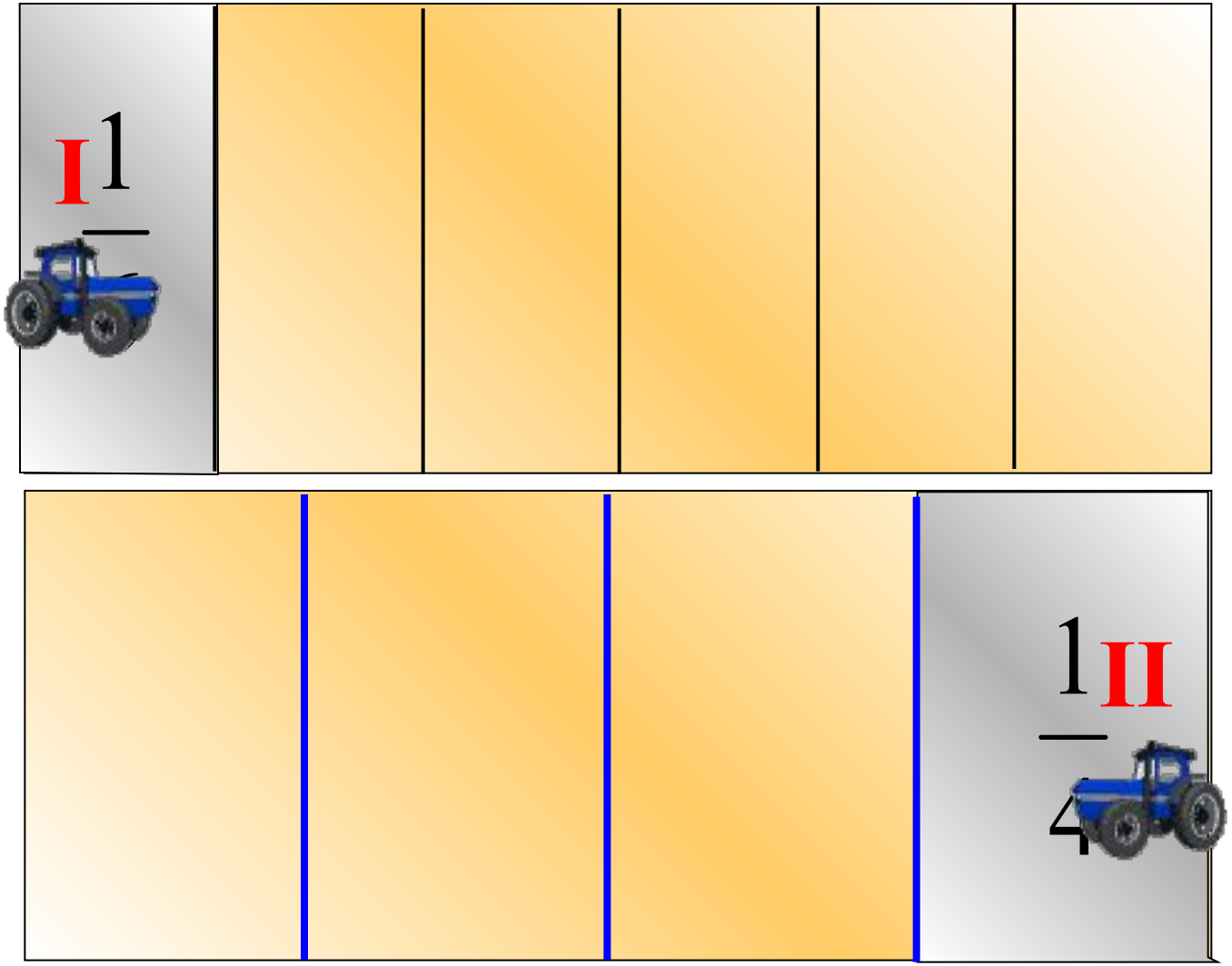

Первый трактор вспахал $\frac{1}{6}$ часть поля, а второй $\frac{1}{4}$.

Сравни дроби

$$\frac{1}{6} \quad \frac{1}{4}$$

> = <

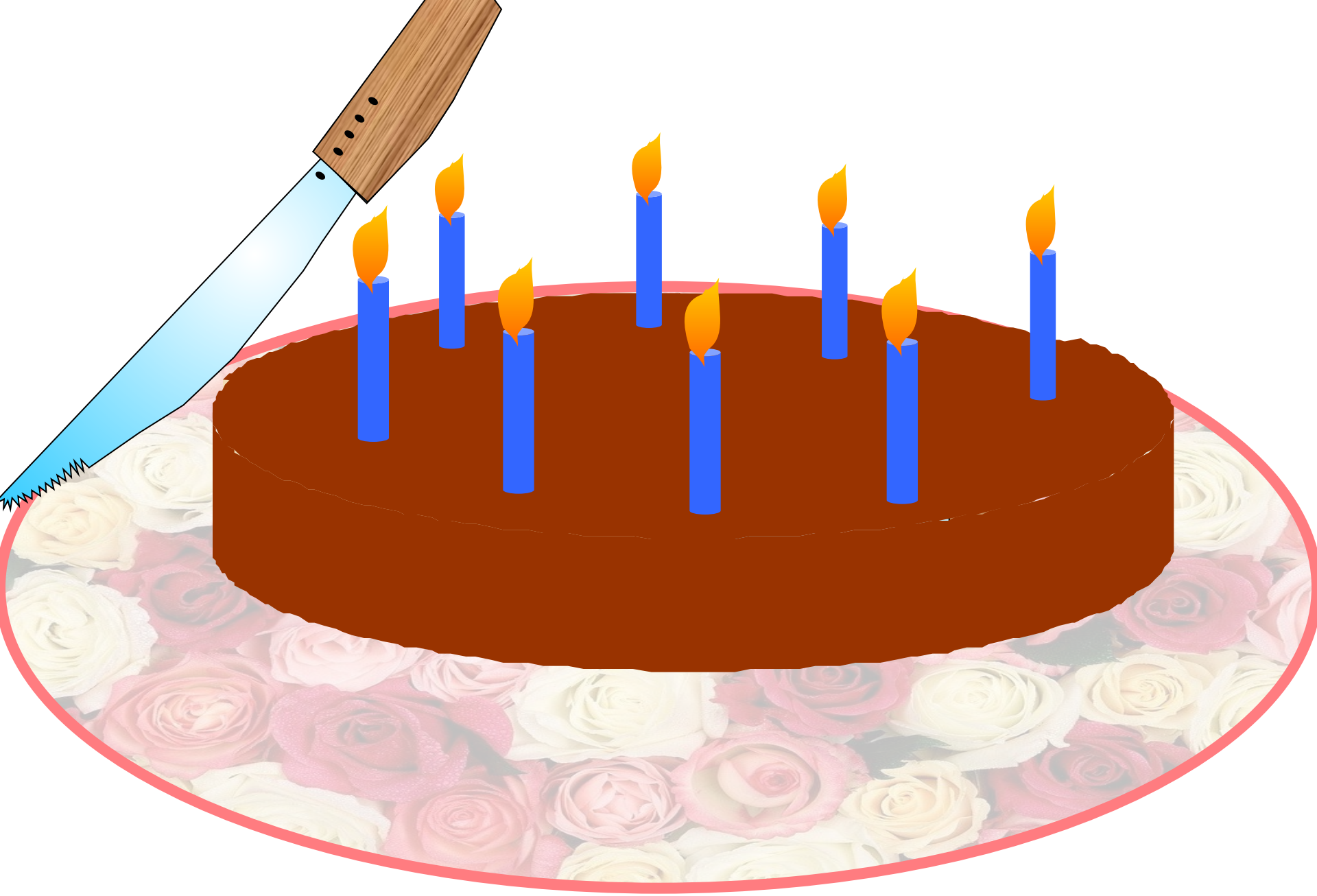

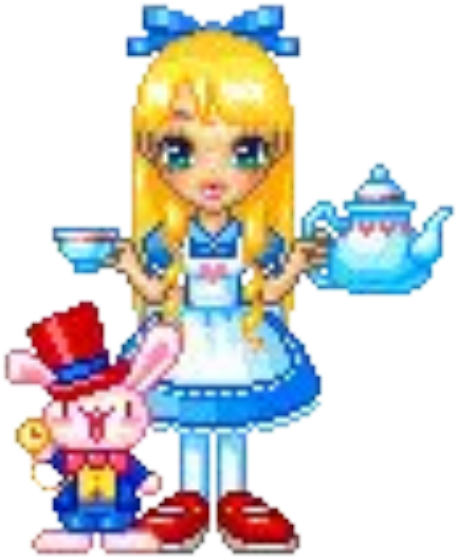

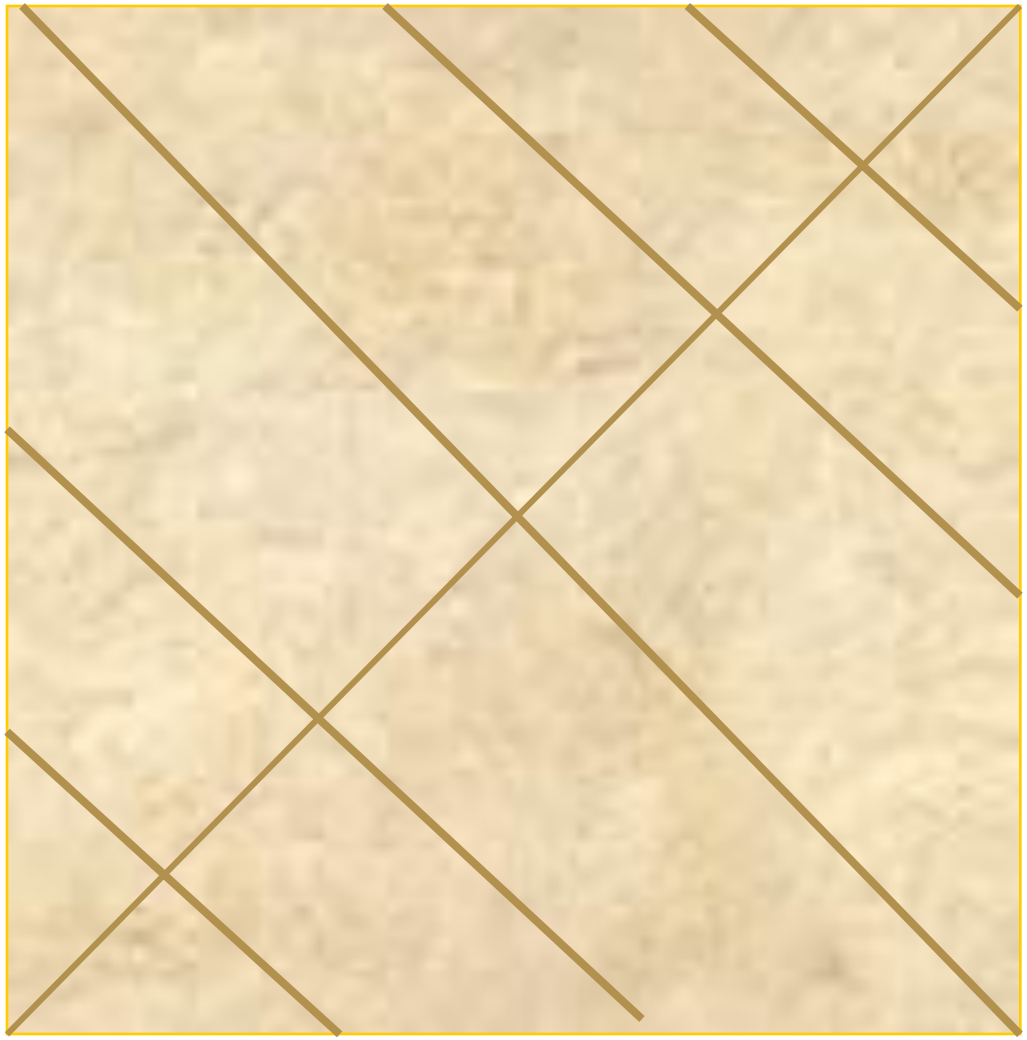

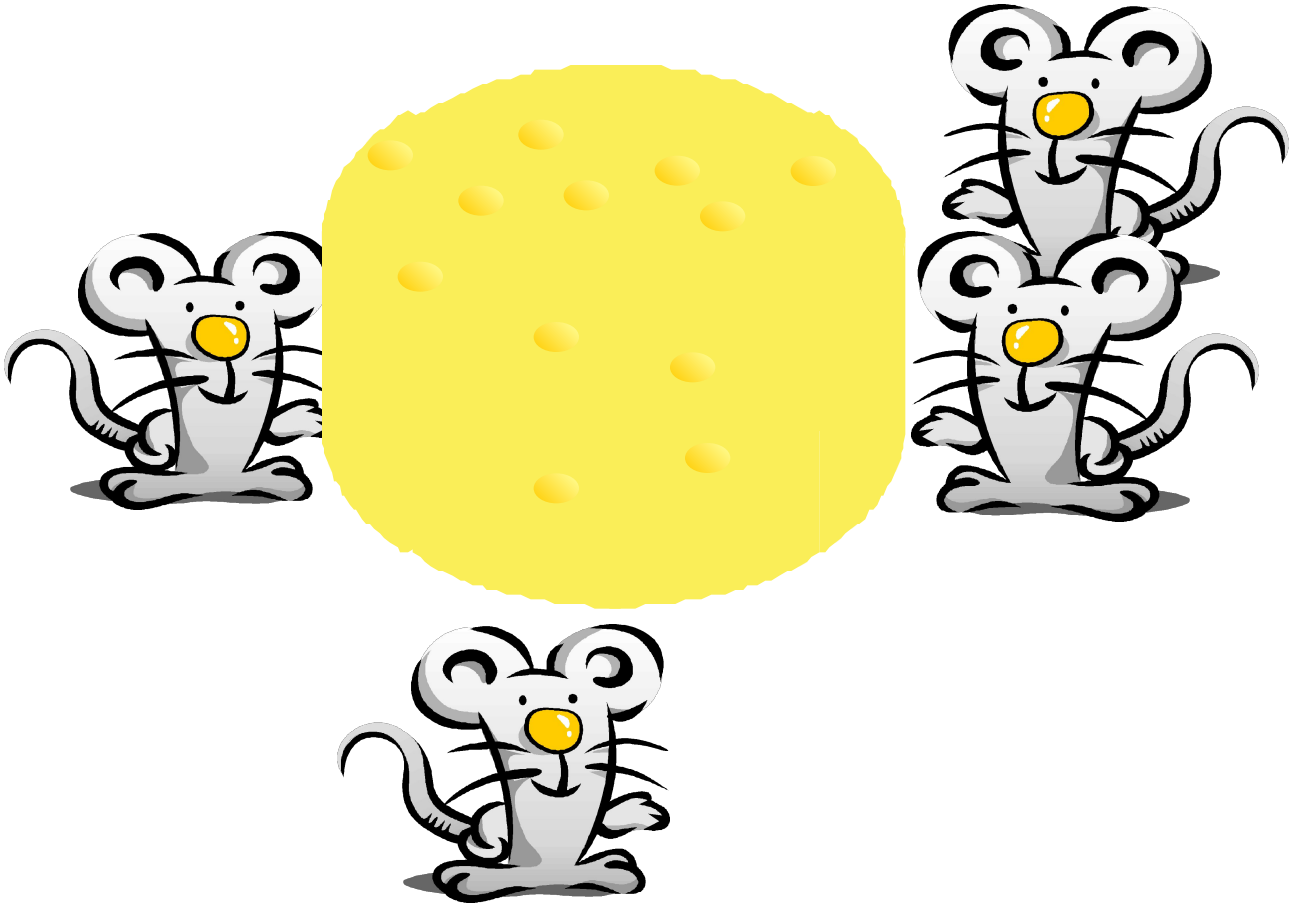

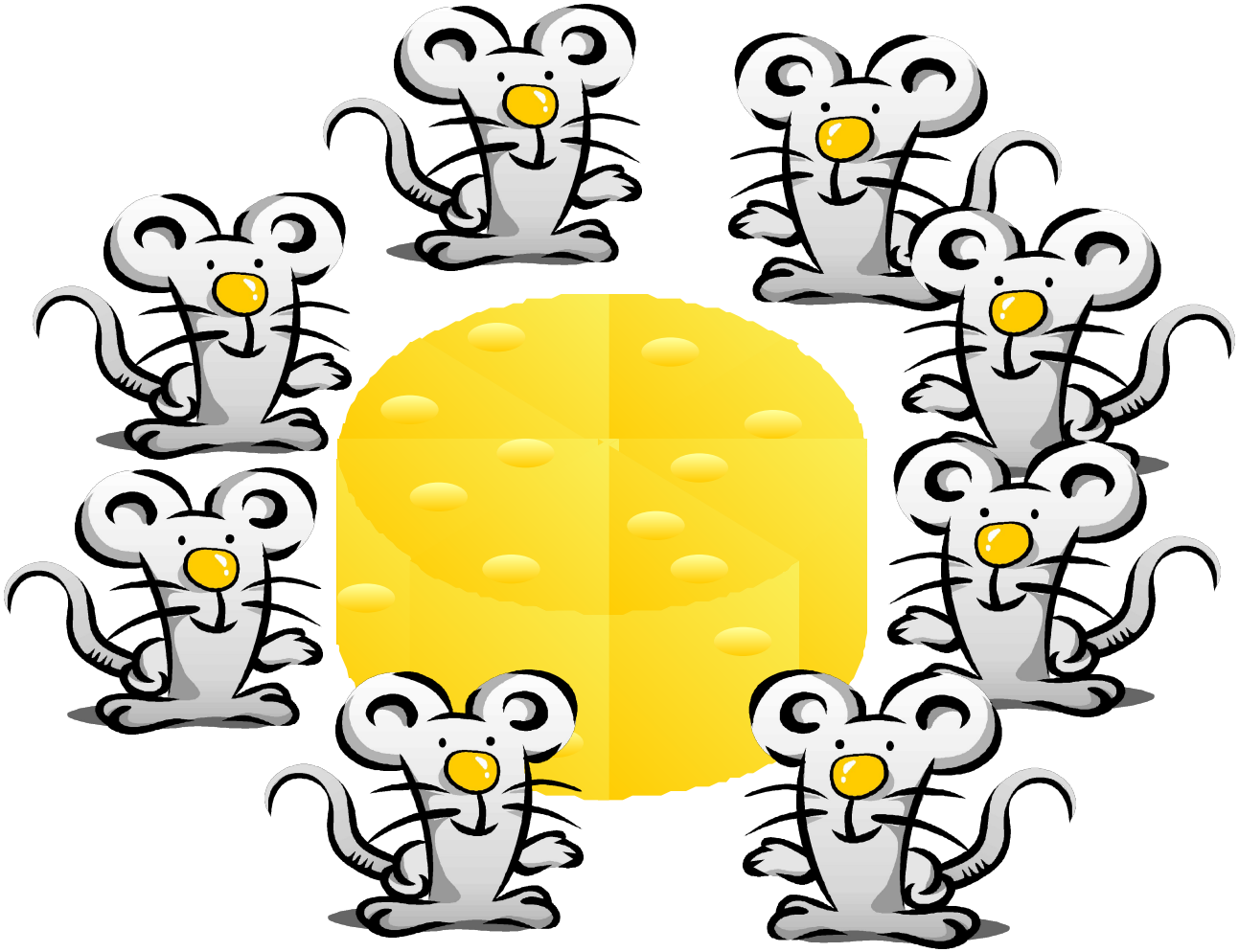

Проверить (2)

Проверь себя!

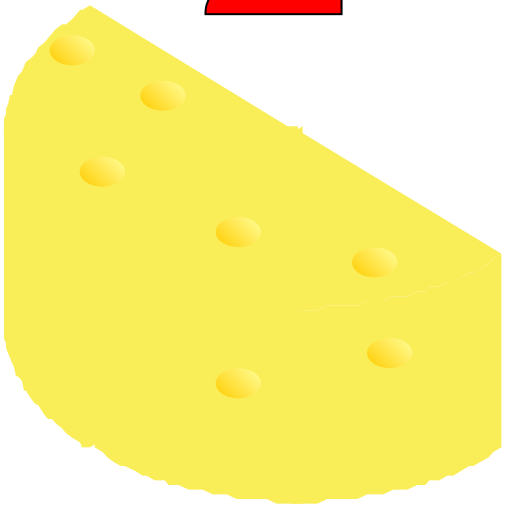

$$\frac{1}{2} > \frac{1}{4} > \frac{1}{8}$$

Как разрезать головку сыра на 8 равных долей, сделав только три разреза?

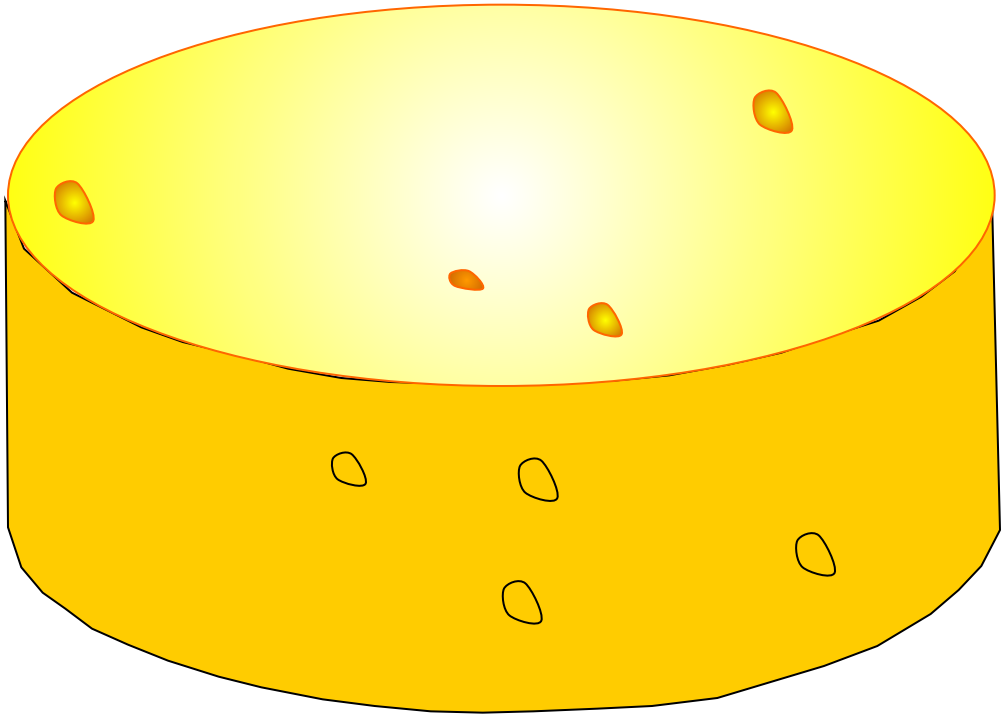

Как разрезать головку сыра на 8 равных долей, сделав только три разреза?

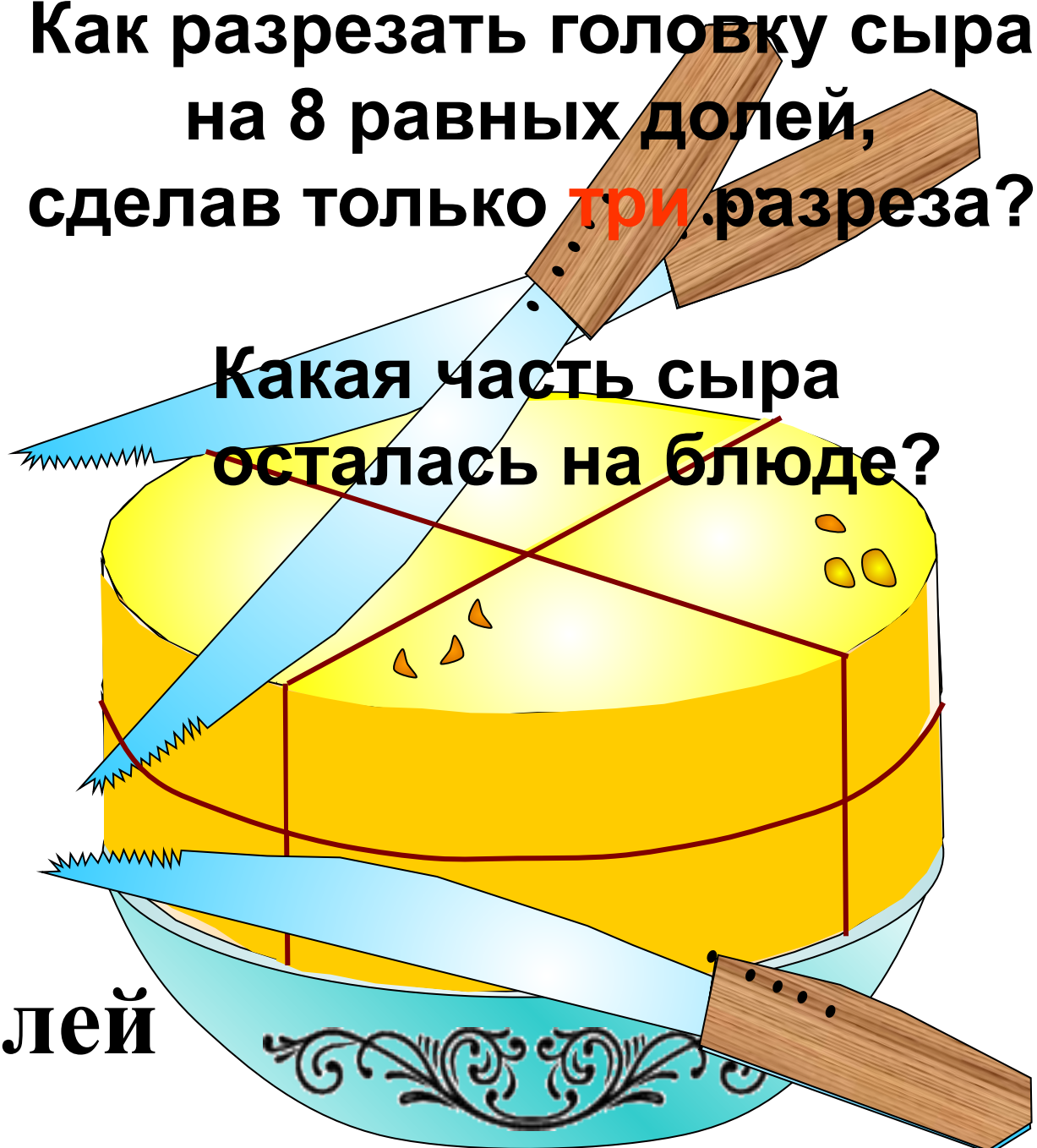

Какая часть сыра осталась на блюде?

8 долей

Какую часть поля вспахал тракторист?

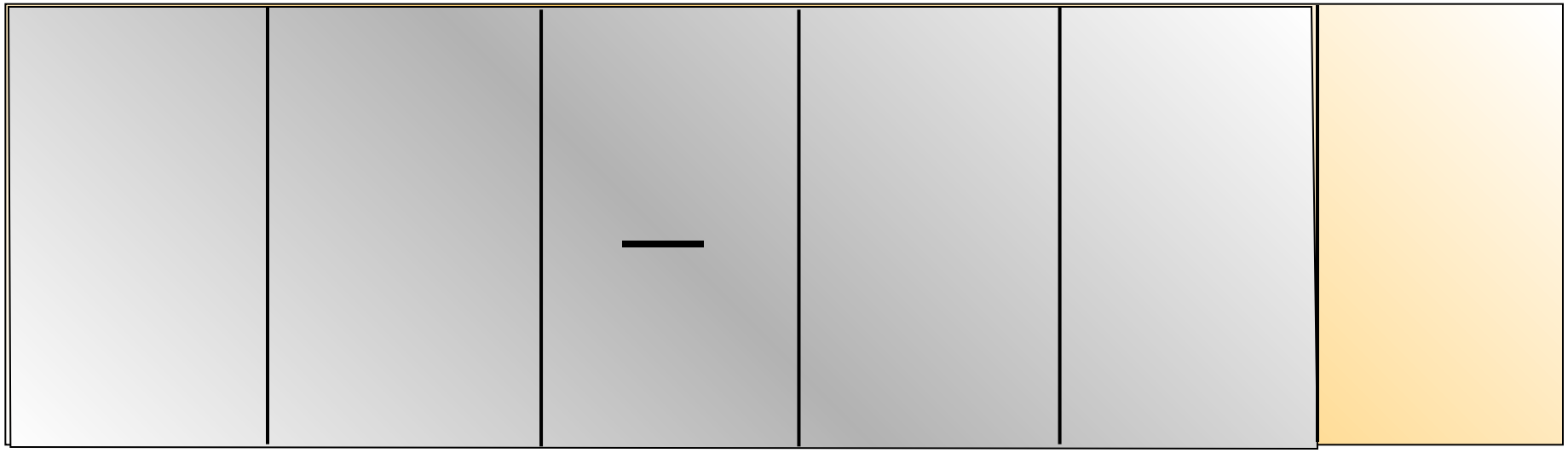

Числитель	1	5	6	4
Знаменатель	5	2	7	6

Какую часть дороги проехал автобус?

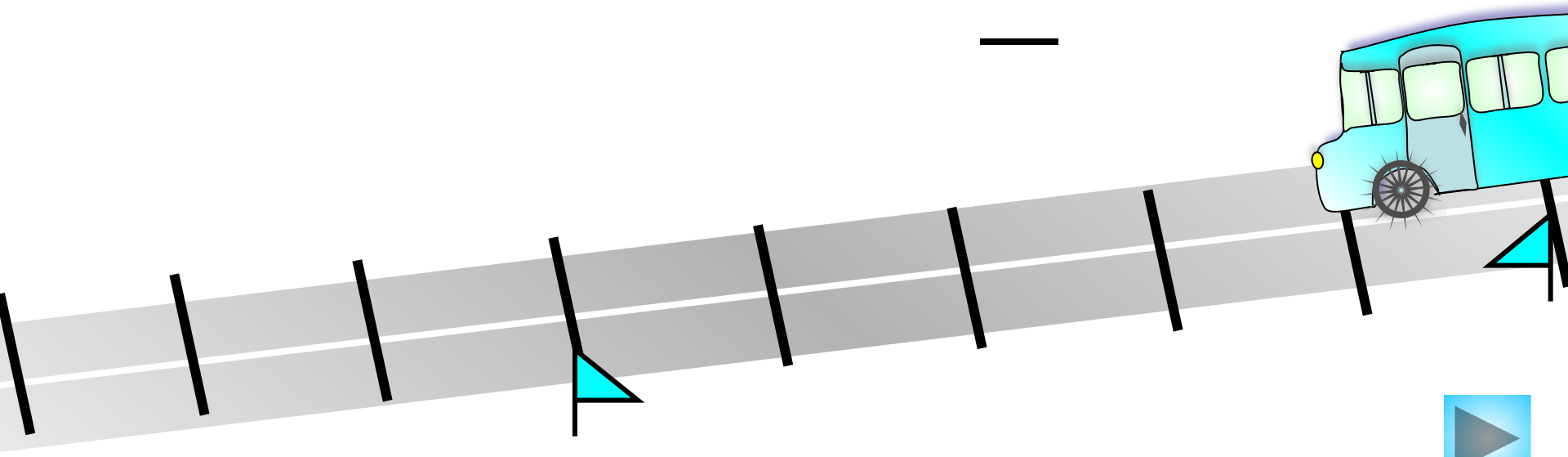

Числитель	13	2	8	5
Знаменатель	5	2	7	8

$\frac{\quad}{\quad}$

Какая часть слив осталась на тарелке?

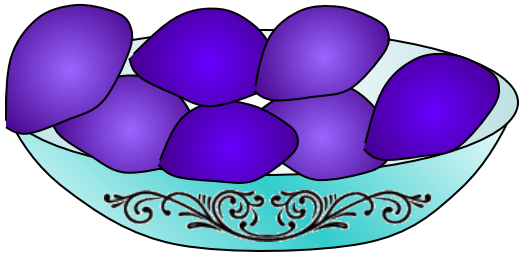

Числитель	7	4	8	3
Знаменатель	2	4	3	7

—

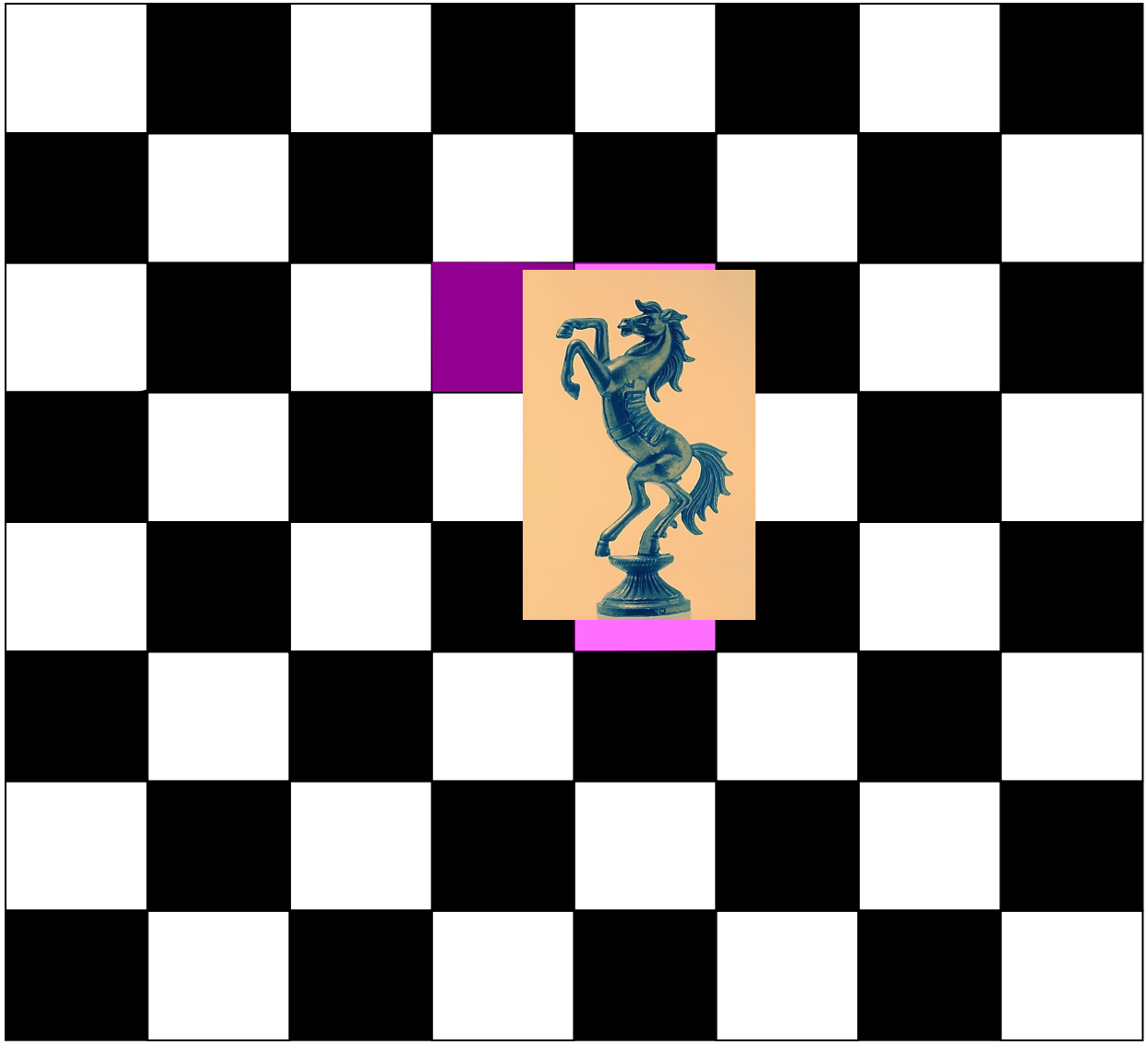

Какую часть шахматной доски прошел конь, сделав 1 ход?

Числитель

64 8 1 4

Знаменатель

8 2 4 64

—

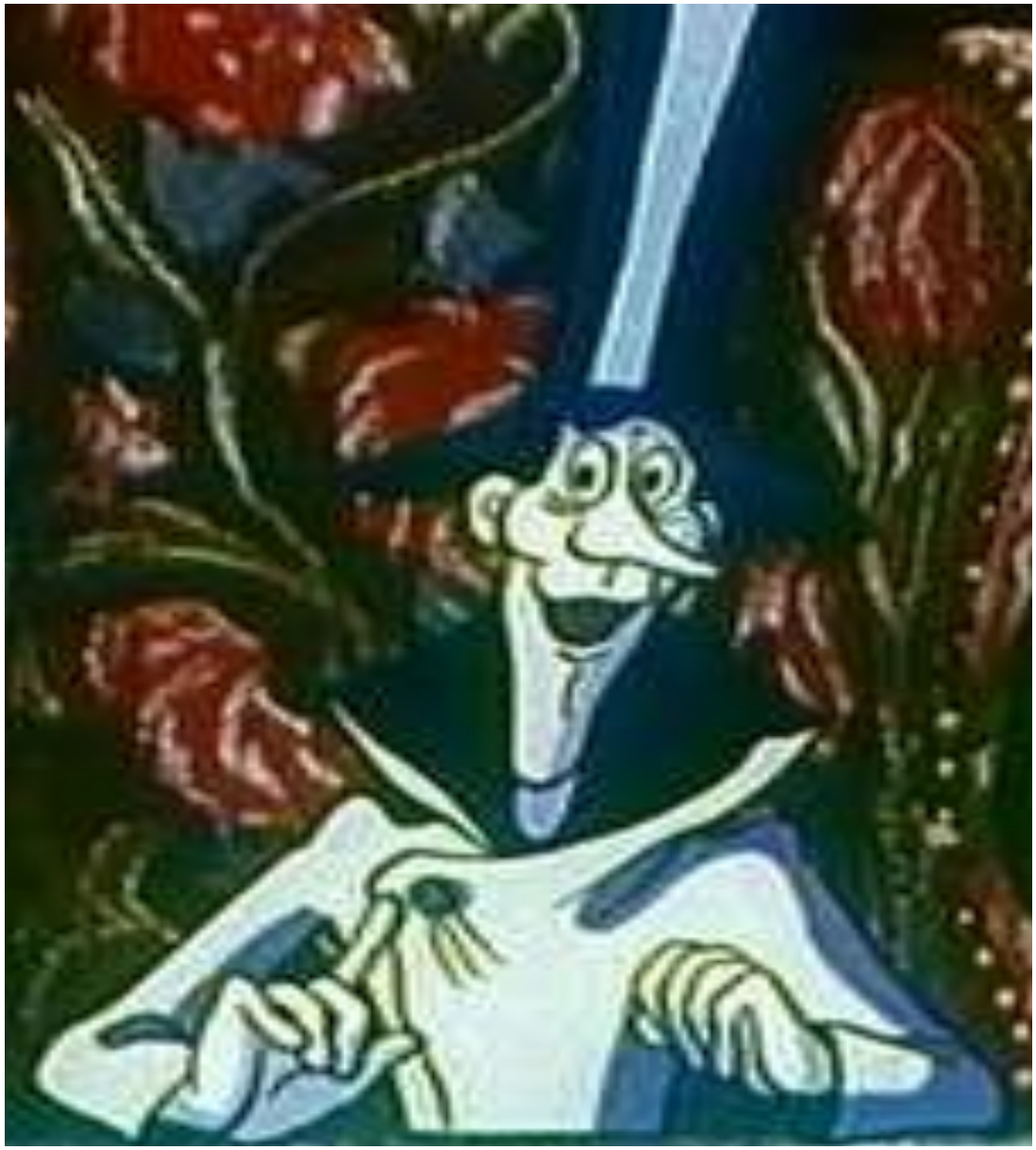

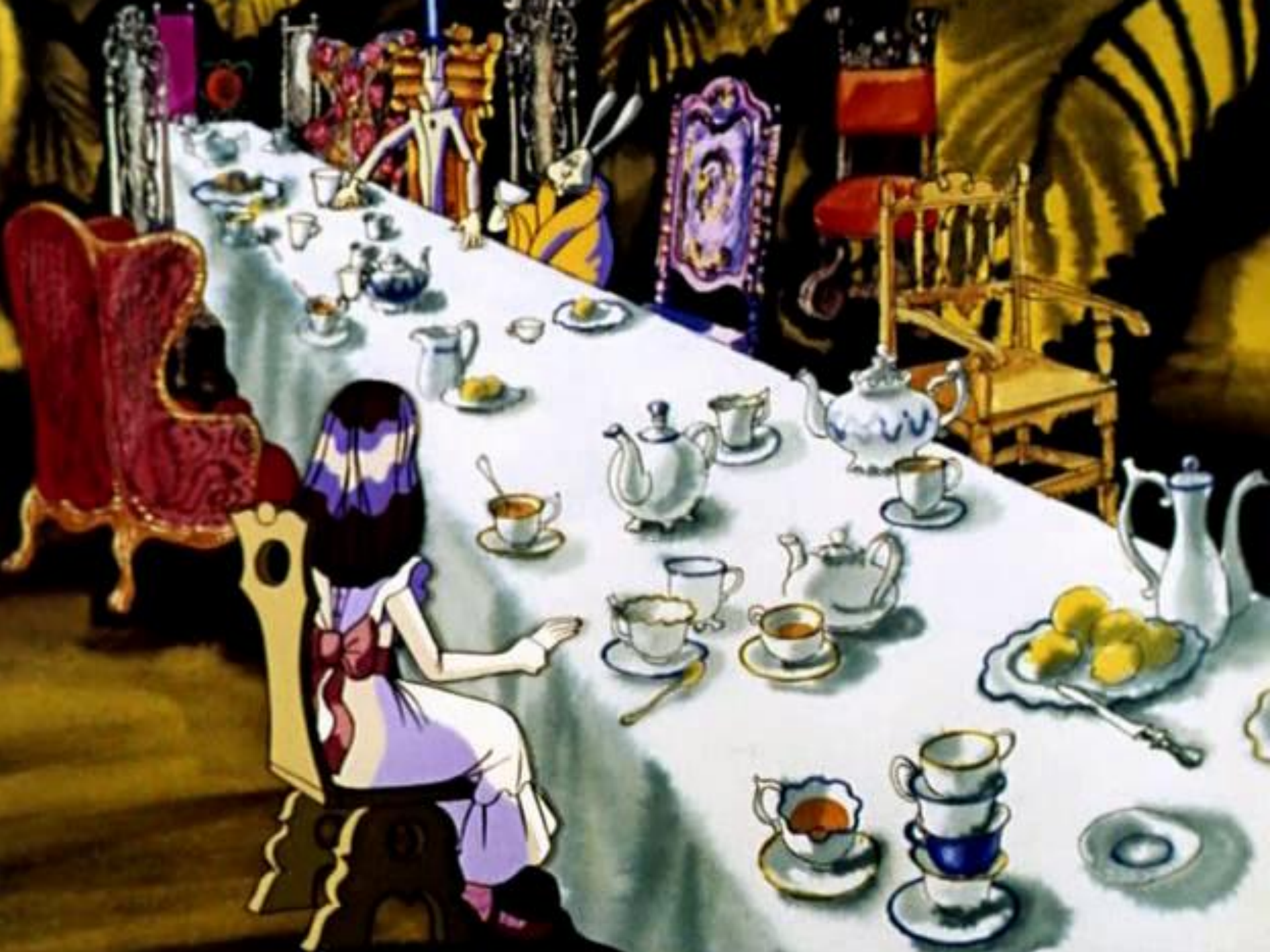

Домашнее задание

С. 80 – повторить правило

№ 3 на стр.81.