СЧИТАЕМ УСТНО!

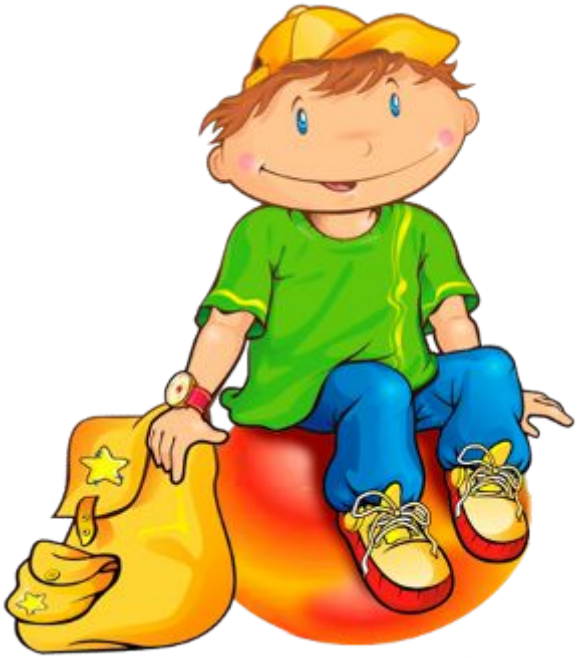

Лазарева Лидия Андреевна, учитель начальных классов, Рижская основная школа «ПАРДАУГАВА», Рига, Латвия

НАЙДИ ЗАКОНОМЕРНОСТЬ, НАЗОВИ СЛЕДУЮЩЕЕ ЧИСЛО.

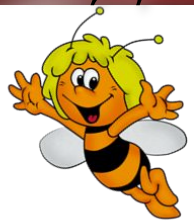

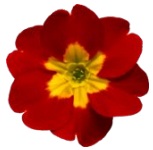

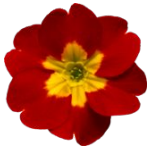

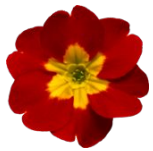

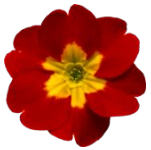

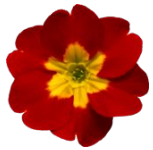

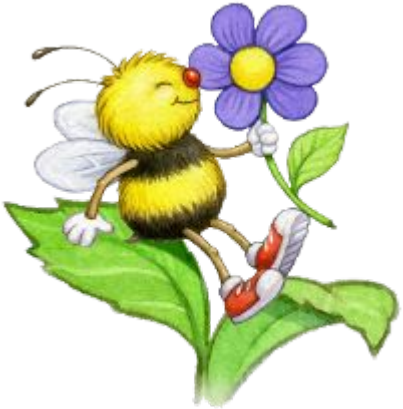

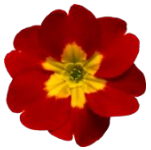

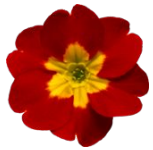

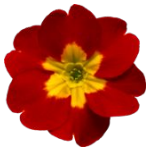

Лазарева Лидия Андреевна, учитель начальных классов, Рижская основная школа «ПАРДАУГАВА», Рига, Латвия

НАЙДИ ЗАКОНОМЕРНОСТЬ, НАЗОВИ ПРЕДШЕСТВУЮЩЕЕ ЧИСЛО.

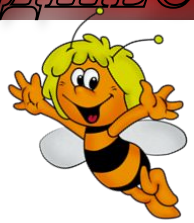

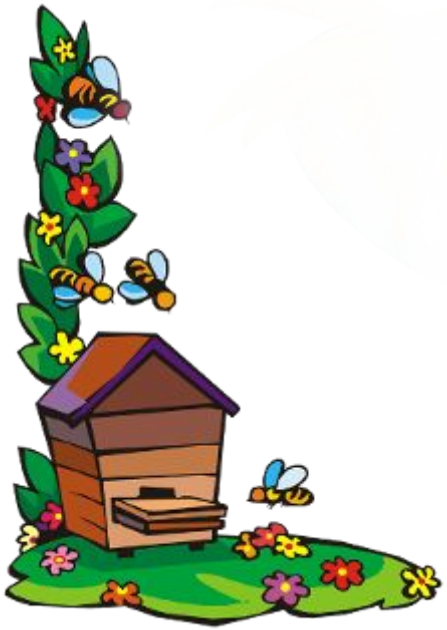

Лазарева Лидия Андреевна, учитель начальных классов, Рижская основная школа «ПАРДАУГАВА», Рига, Латвия

РЕШИ ПРИМЕРЫ!

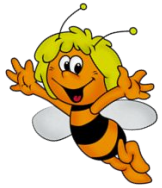

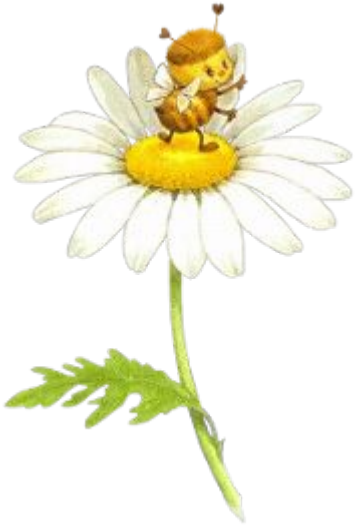

46+23=

29+17=

41-16=

25+35=

90-47=

36-18=

47-28=

63-19=

Лазарева Лидия Андреевна, учитель начальных классов, Рижская основная школа «ПАРДАУГАВА», Рига, Латвия

Впиши нужный знак >, < или =.

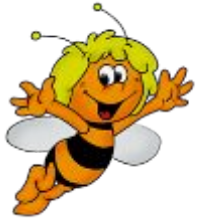

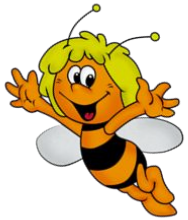

40 < 46	49 = 60 - 11
60 > 25	0 = 19 - 19
28 < 82	68 + 1 > 68
96 > 69	8 + 6 < 15
40 - 1 > 36	50 > 100 - 80
69 +1 < 84	49 > 49 - 49

Лазарева Лидия Андреевна, учитель начальных классов, Рижская основная школа «ПАРДАУГАВА», Рига, Латвия

Помоги пчёлке!

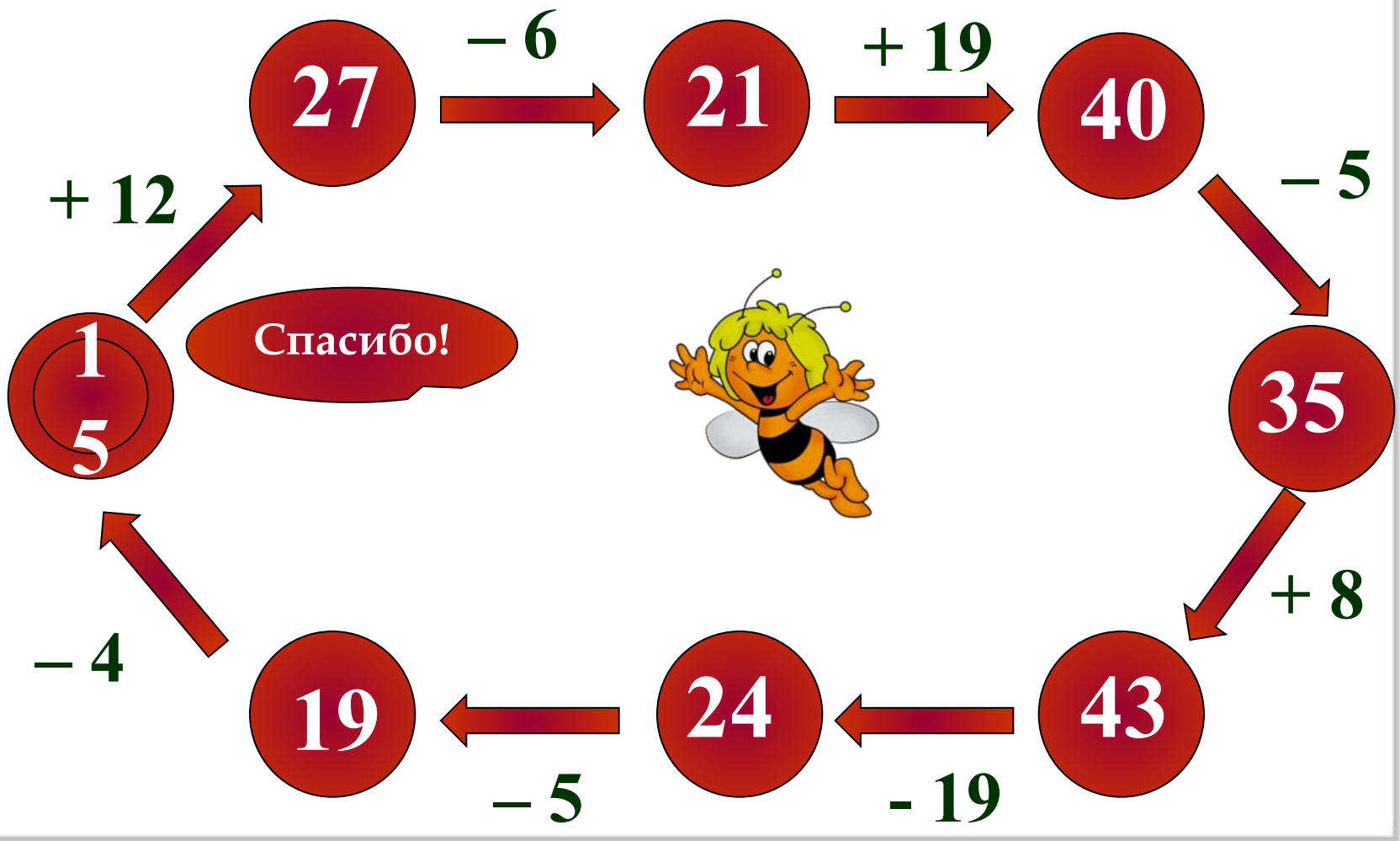

Лазарева Лидия Андреевна, учитель начальных классов, Рижская основная школа «ПАРДАУГАВА», Рига, Латвия

Закрась одним цветом те числа, разность которых равна 6.

54	79	44	38
100	45	51	73
94	60	83	89

Лазарева Лидия Андреевна, учитель начальных классов, Рижская основная школа «ПАРДАУГАВА», Рига, Латвия

Составь и реши задачу.

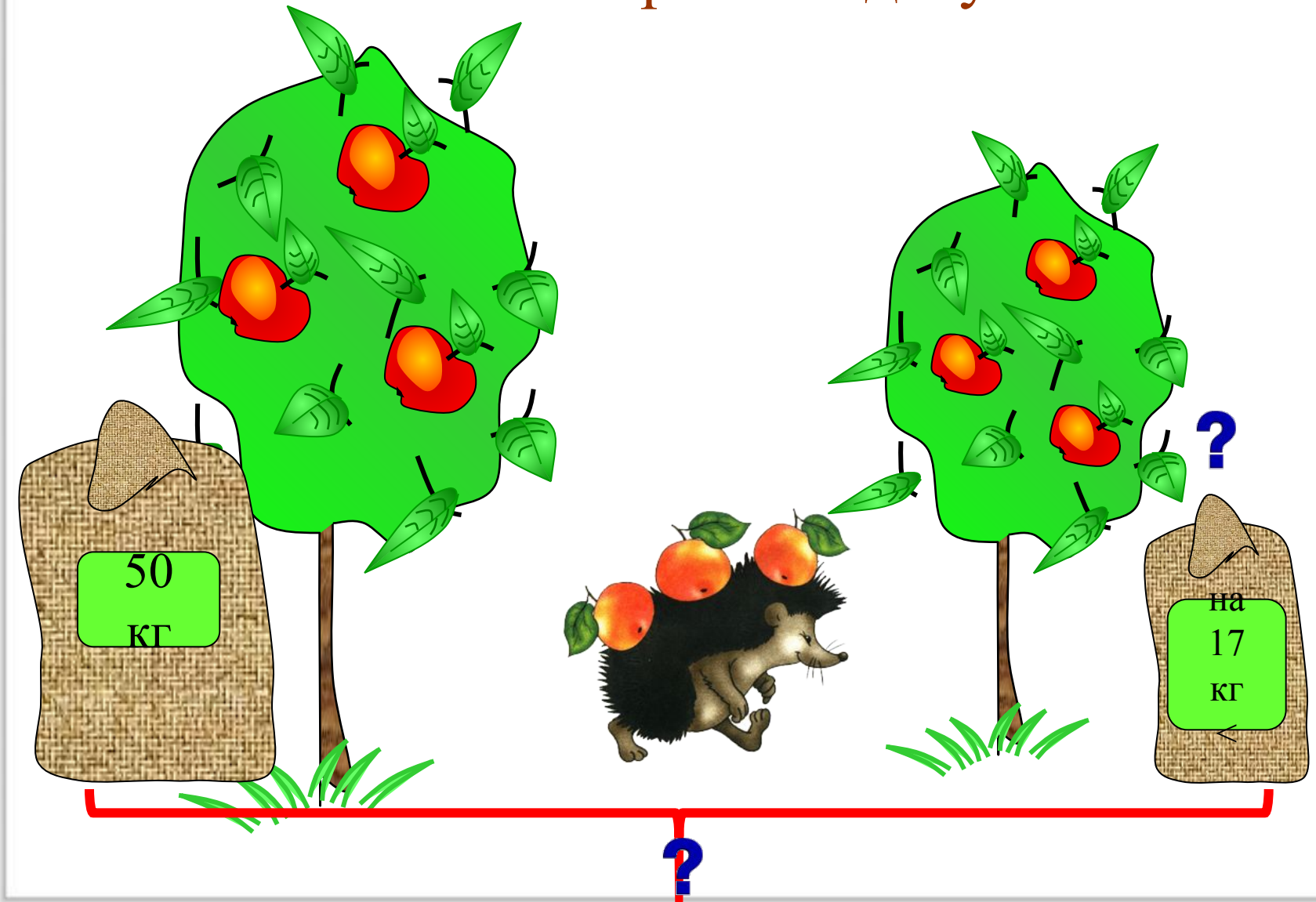

Составь и реши задачу.

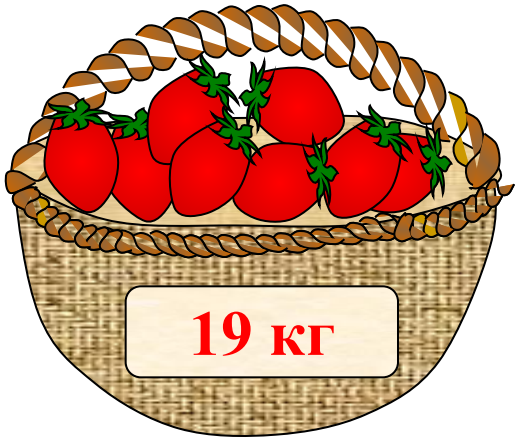

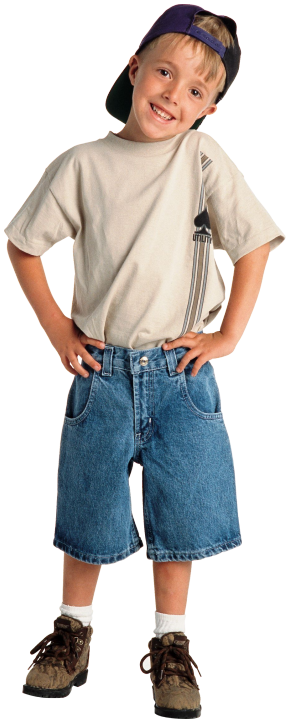

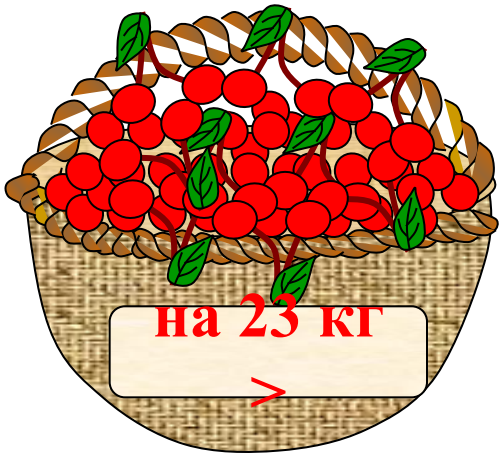

?

Лазарева Лидия Андреевна, учитель начальных классов, Рижская основная школа «ПАРДАУГАВА», Рига, Латвия

Составь и реши задачу.

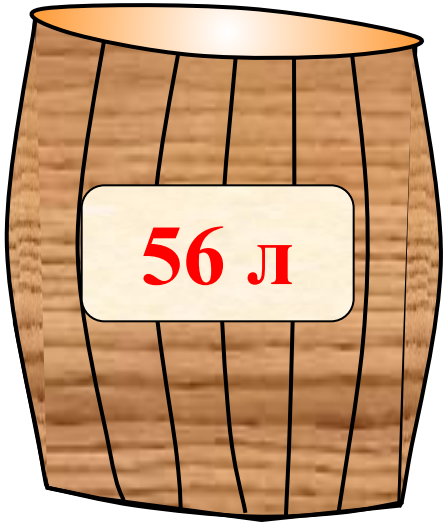

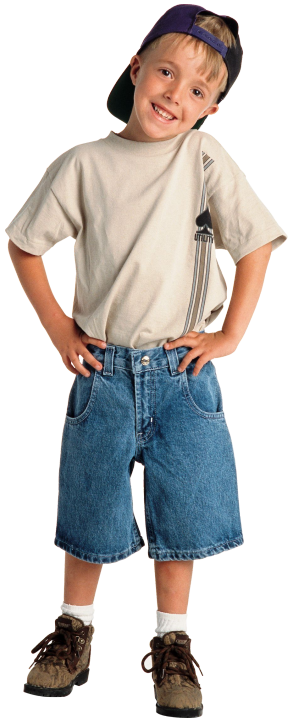

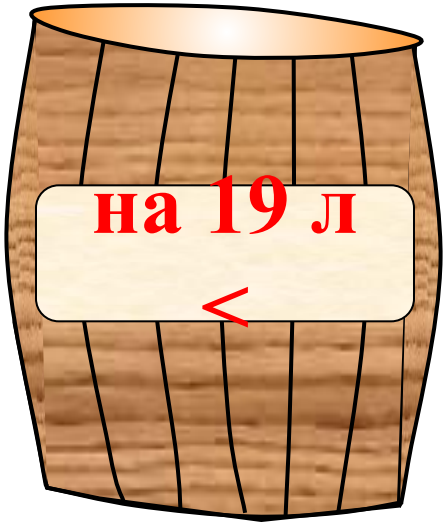

?

?

Составь и реши задачу.

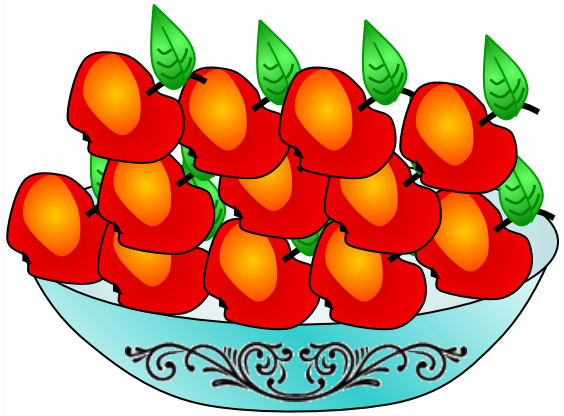

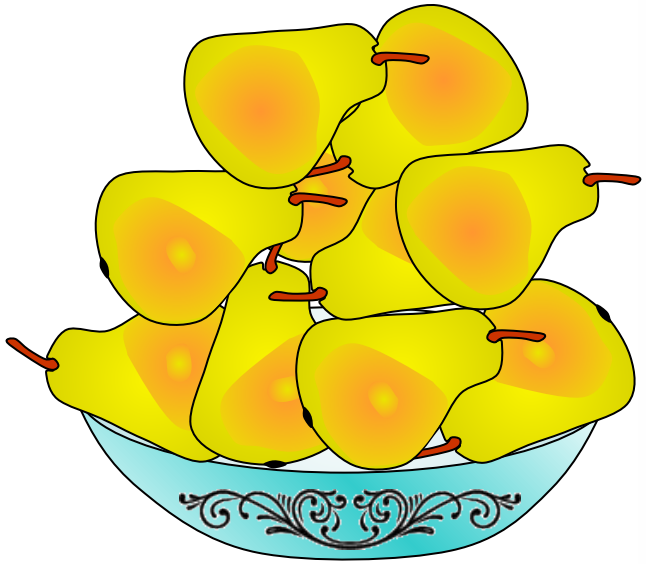

?

Который час?

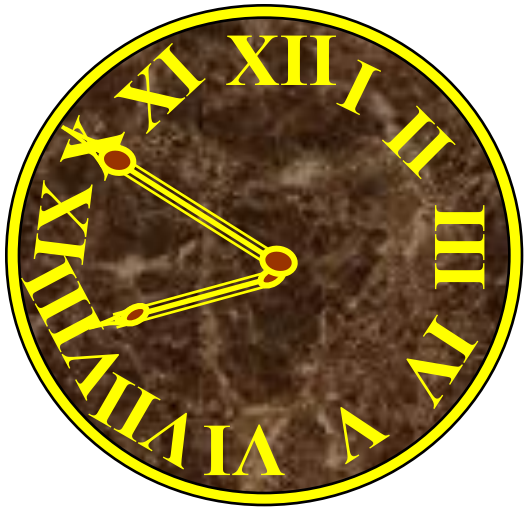

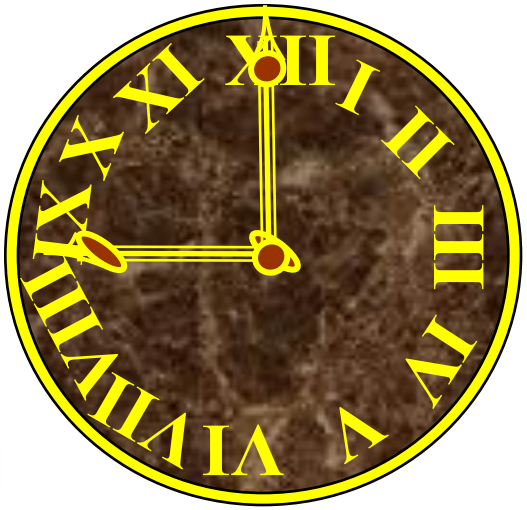

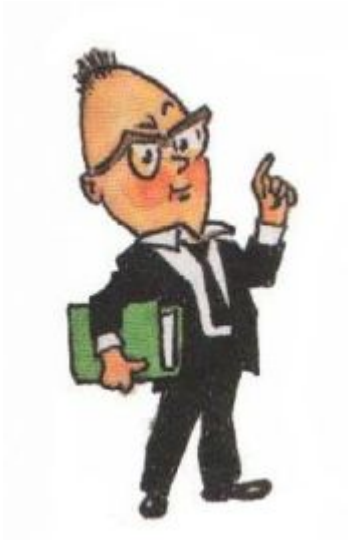

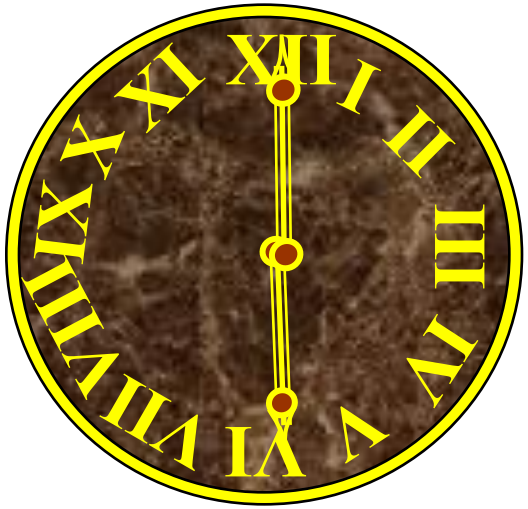

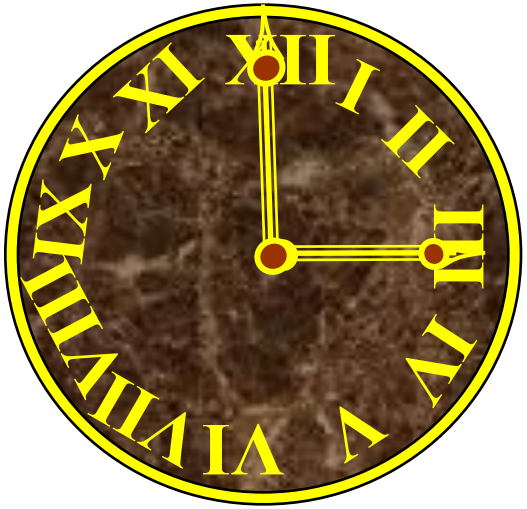

Лазарева Лидия Андреевна, учитель начальных классов, Рижская основная школа «ПАРДАУГАВА», Рига, Латвия

МОЛОДЦЫ!

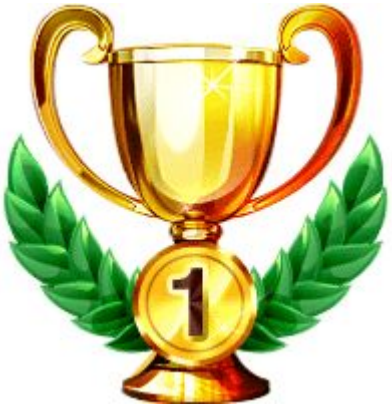