Полёт на планету Математика

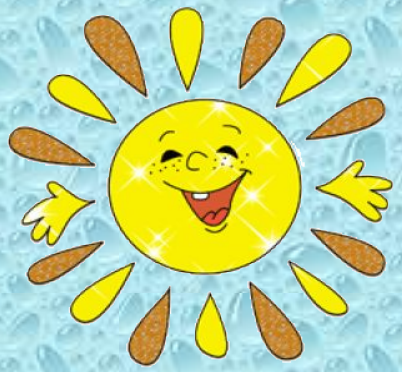

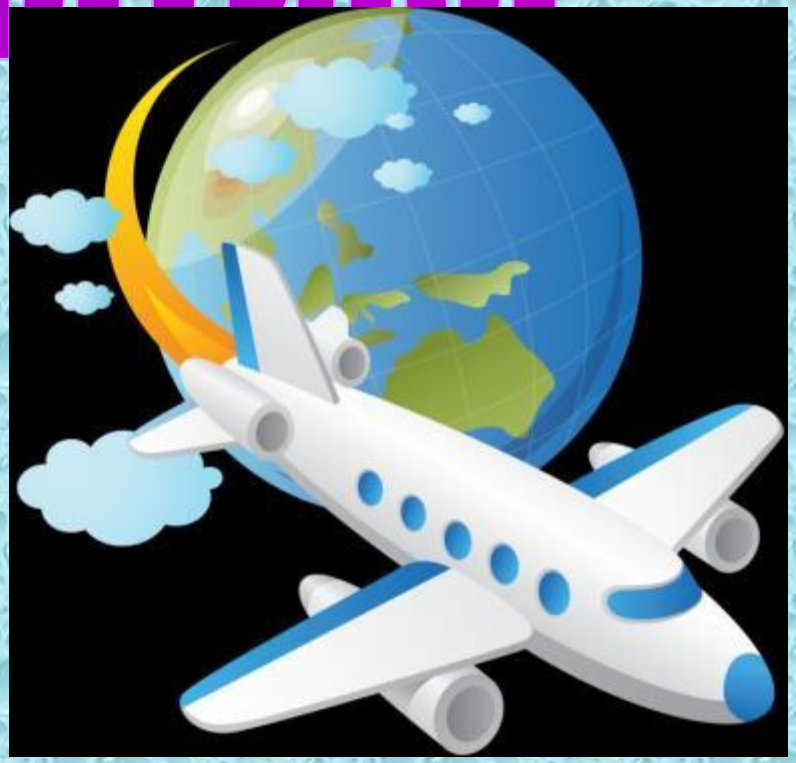

Воспитатель группы дошкольного образования
МБОУ Багаевская СОШ Рассолаева Н.В.

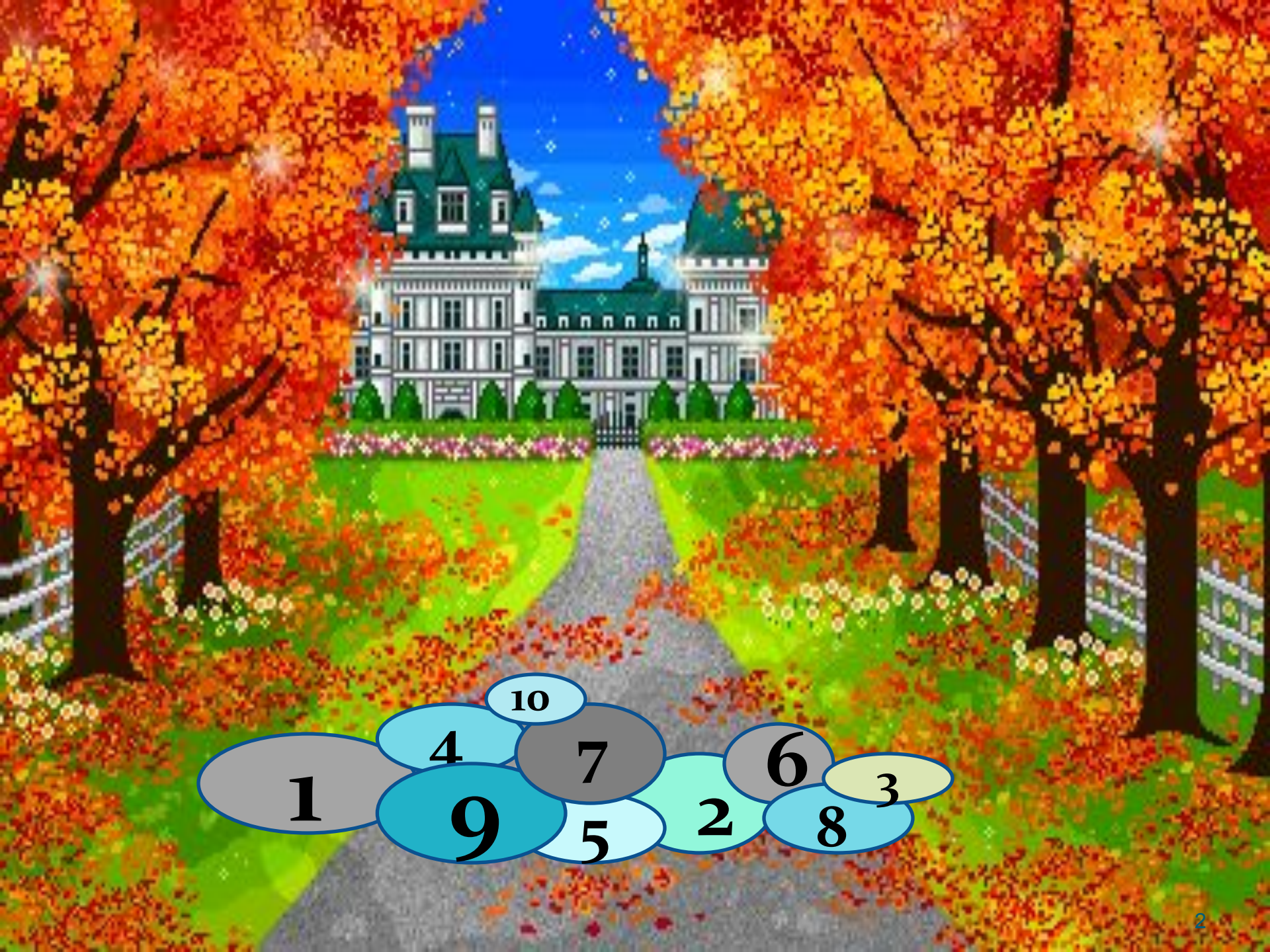
10
4
7
6
1
9
5
2
8
3

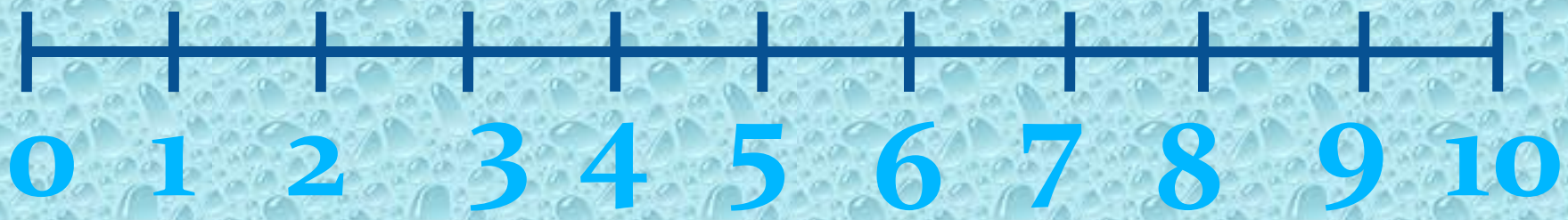

6 < 9

8 > 7

5 < 7

3 > 2

4 = 4

2 < 6

5 = 5

8 < 10

4 > 3

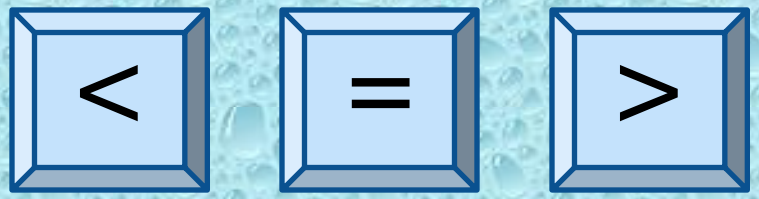

Запиши предыдущие и последующие числа («соседей») для данных чисел:

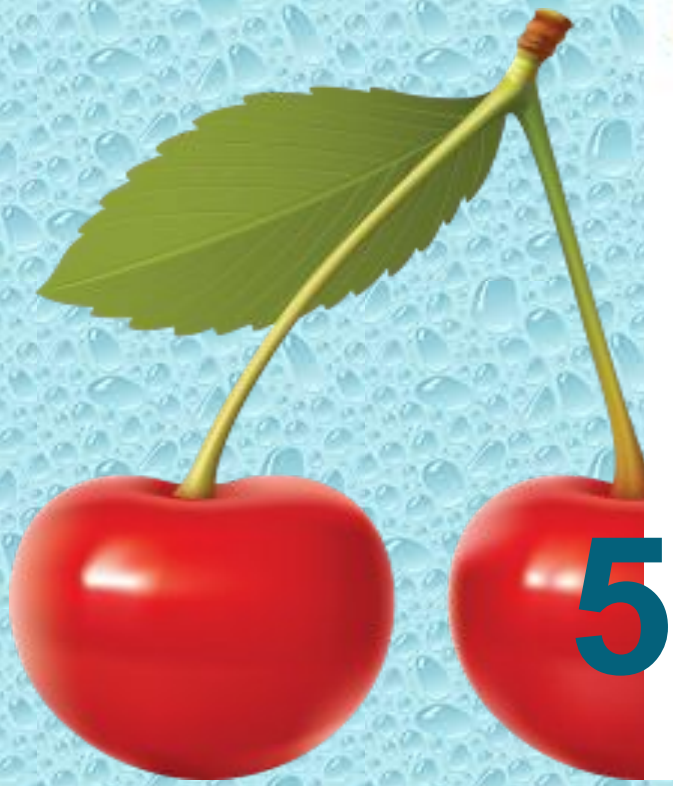

5

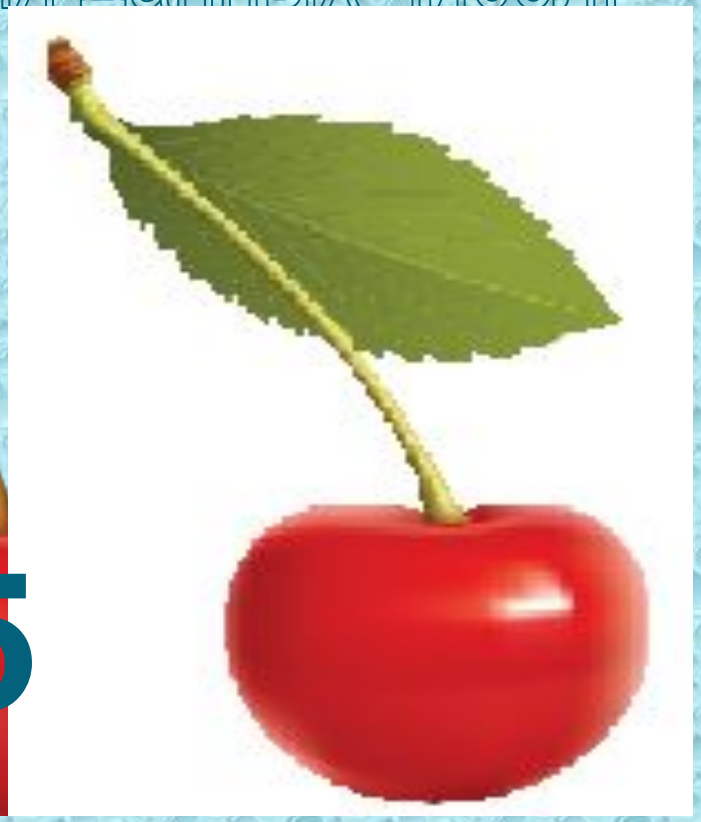

1 2 3 4 5 6 7 8 9 10

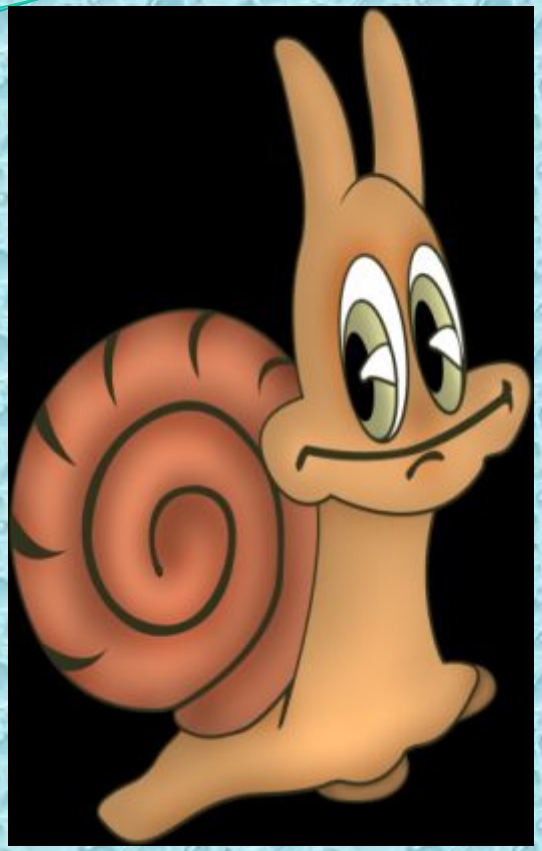

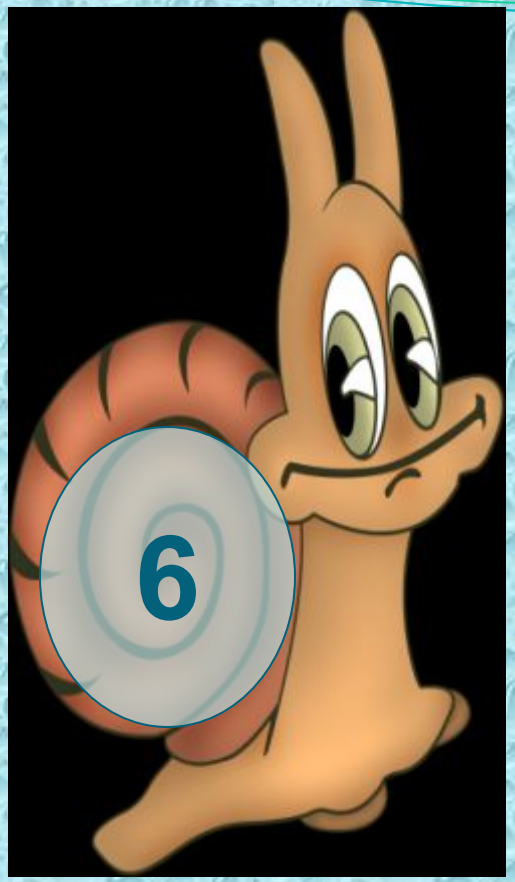

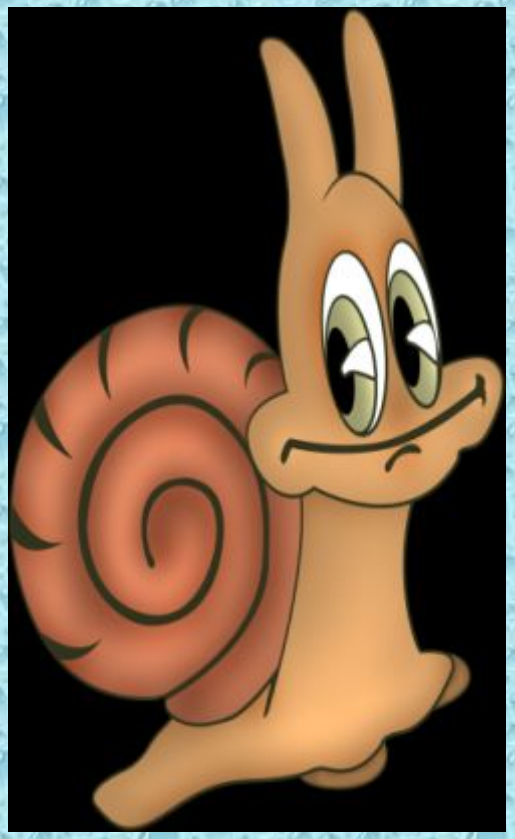

1 2 3 4 5 6 7 8 9 10

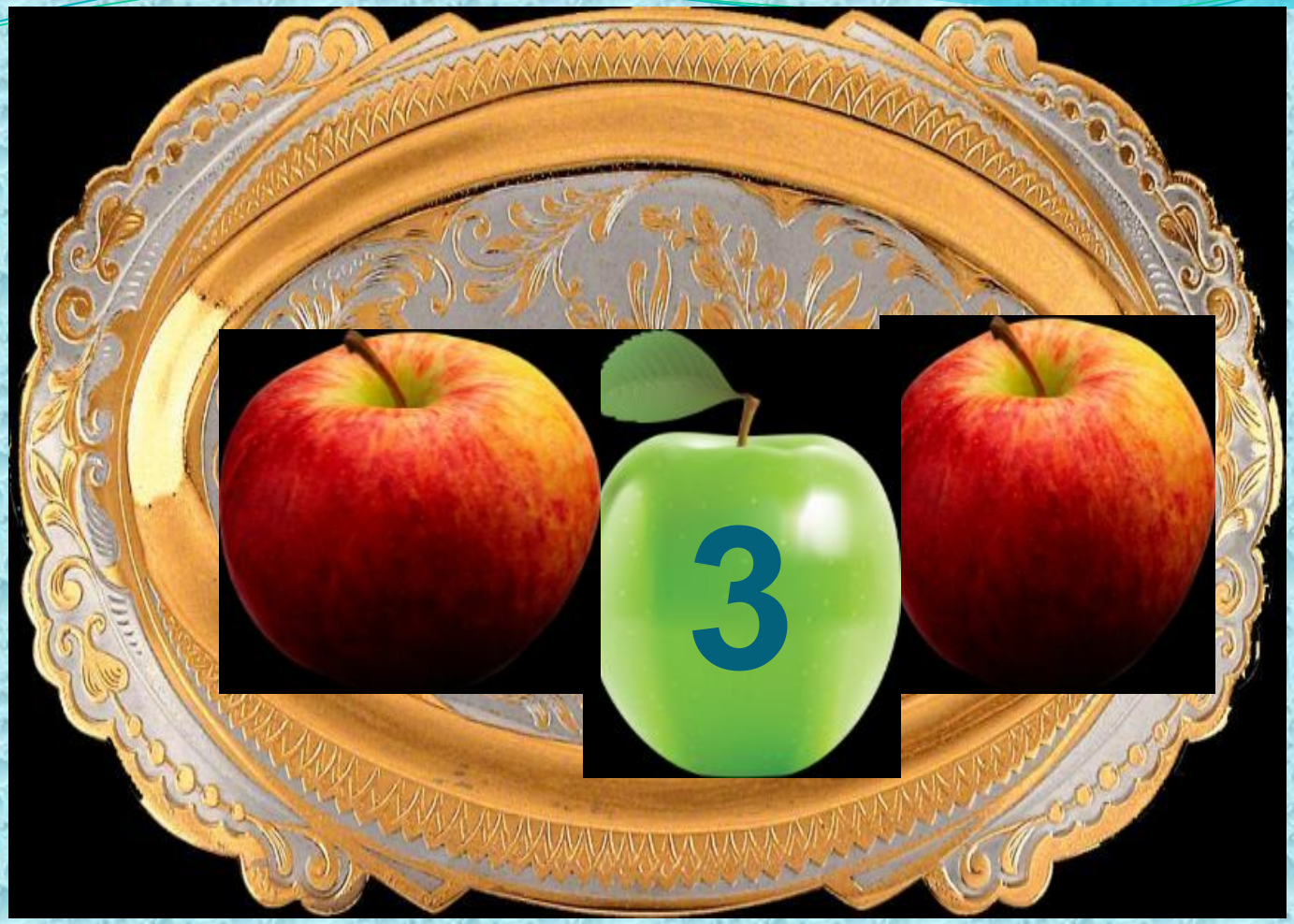

1 2 3 4 5 6 7 8 9 10

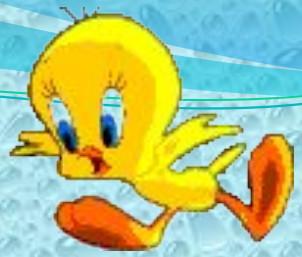

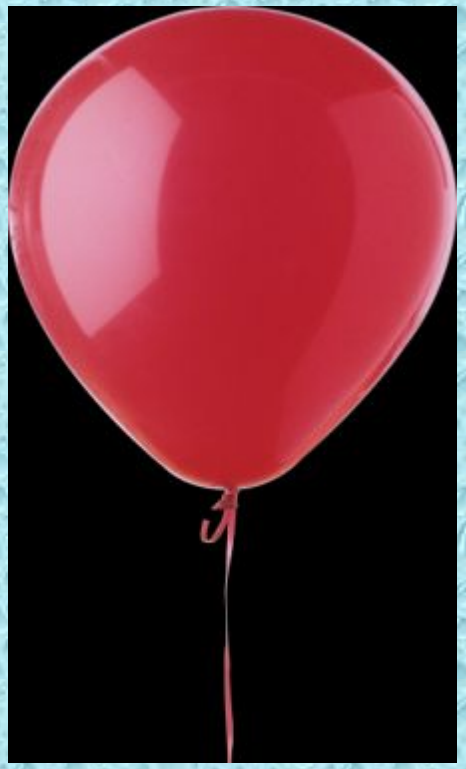

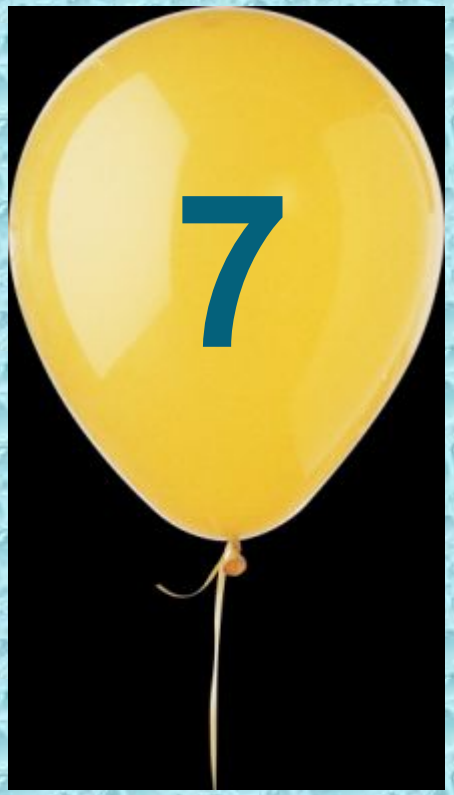

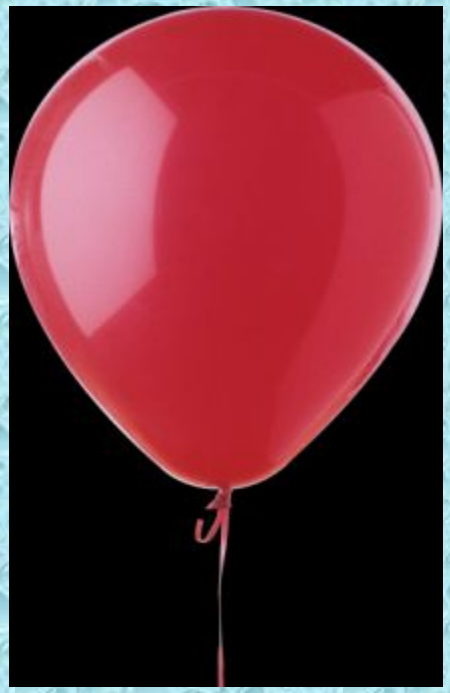

0 1 2 3 4 5 6 7 8 9

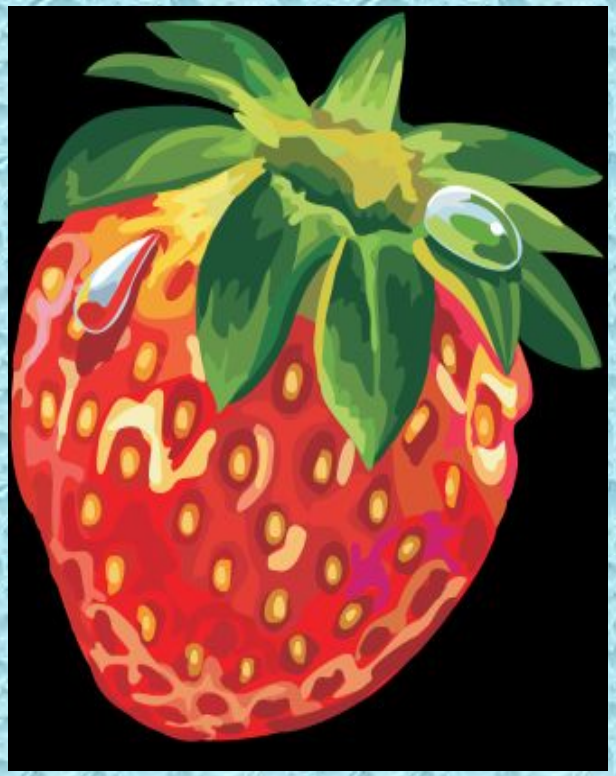

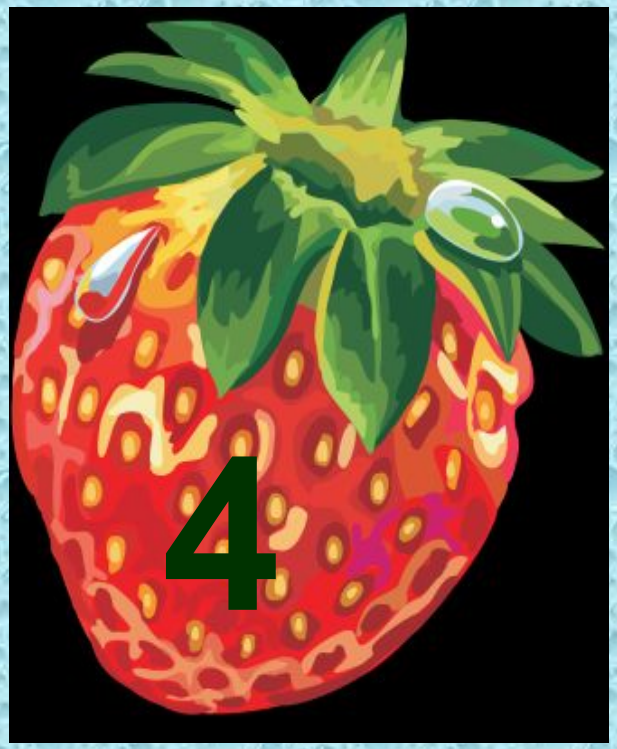

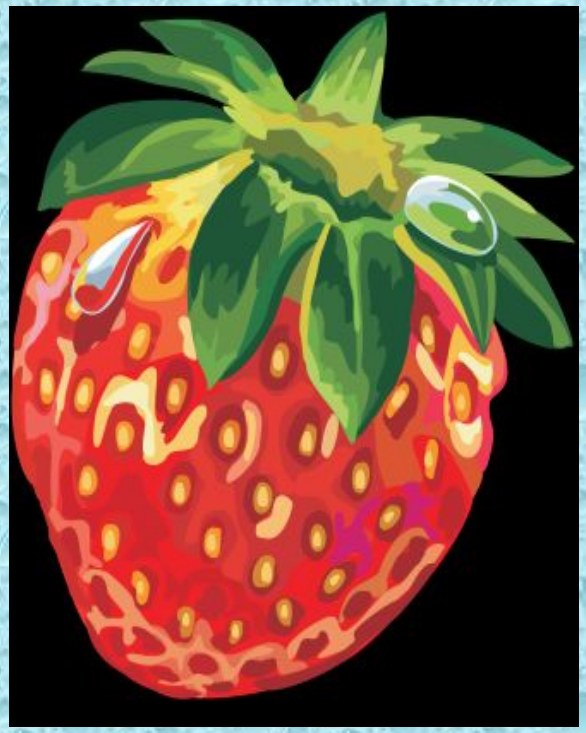

1 2 3 4 5 6 7 8 9 10

Приветствую вас на планете Математика!

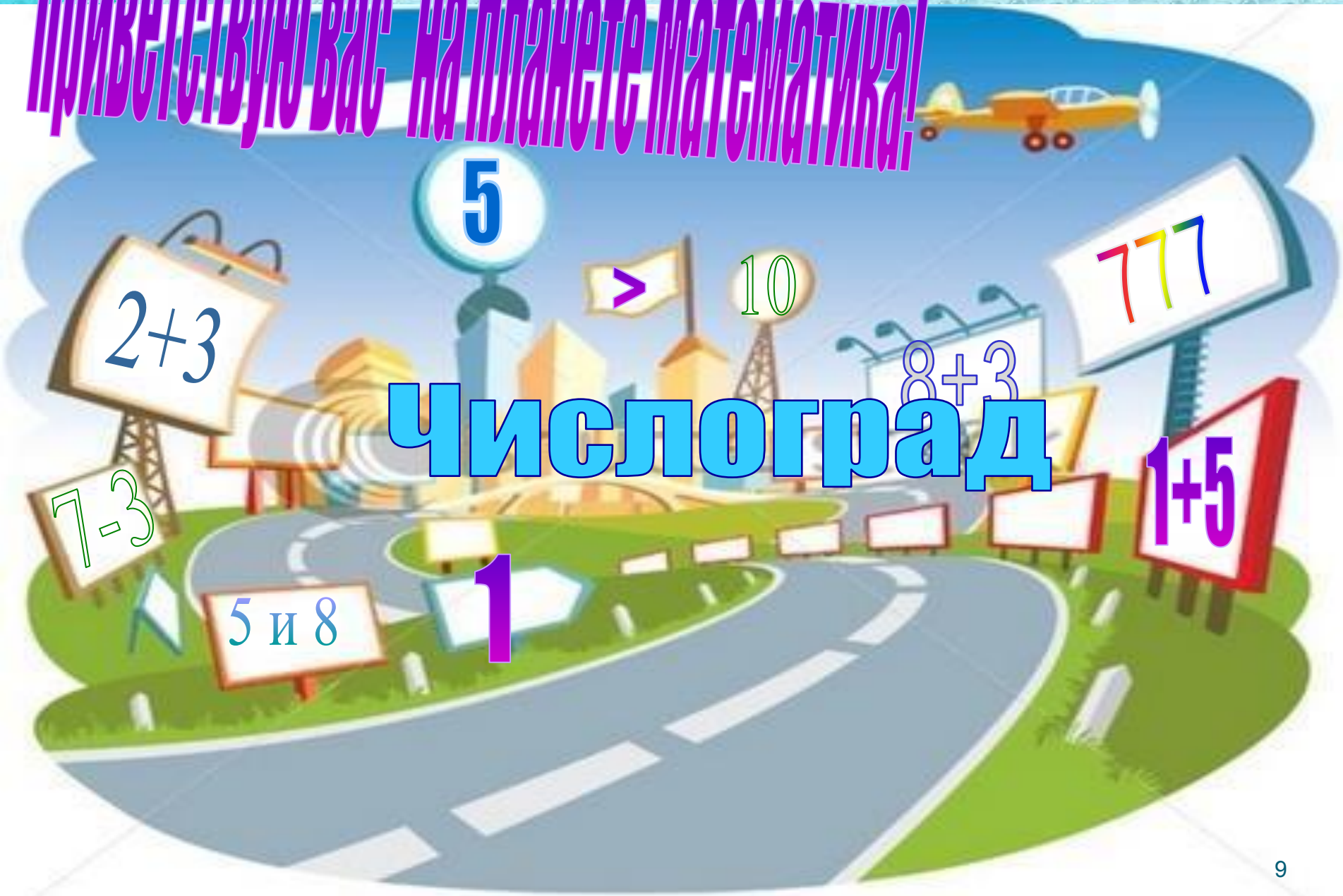

У какой фигуры больше всех углов?

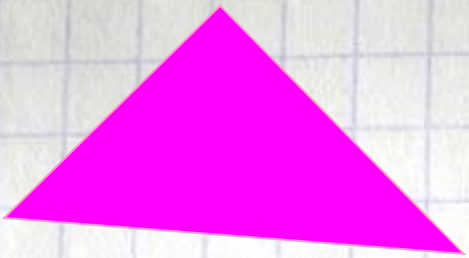

треугольник

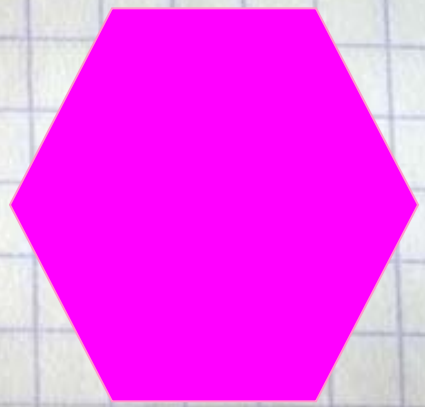

шестиугольник

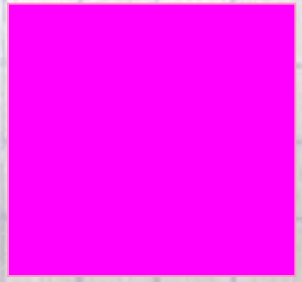

квадрат

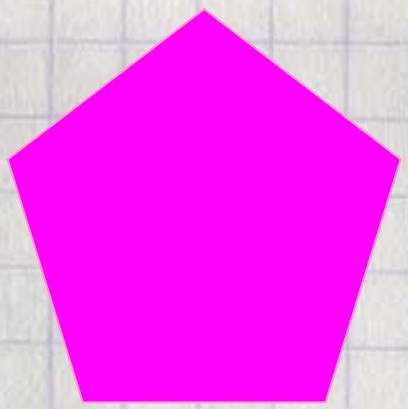

пятиугольник

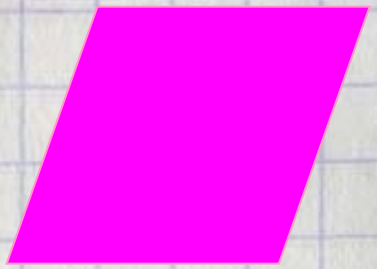

параллелограмм

У какой фигуры три стороны и три угла?

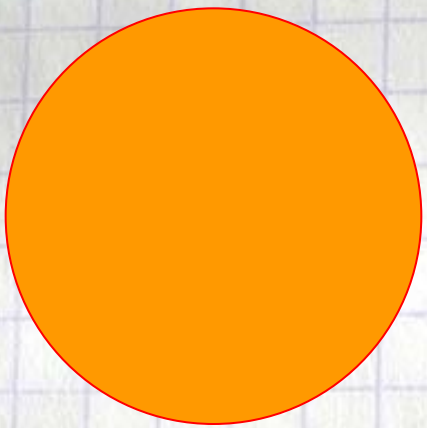

круг

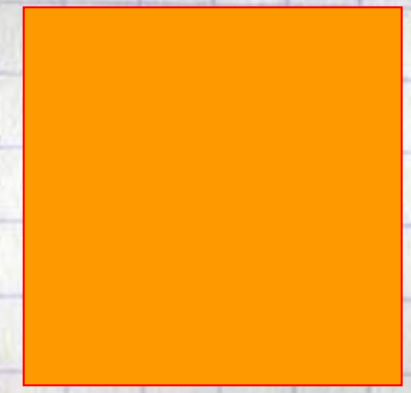

квадрат

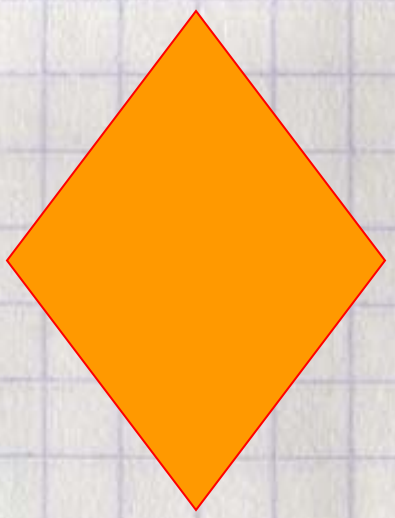

ромб

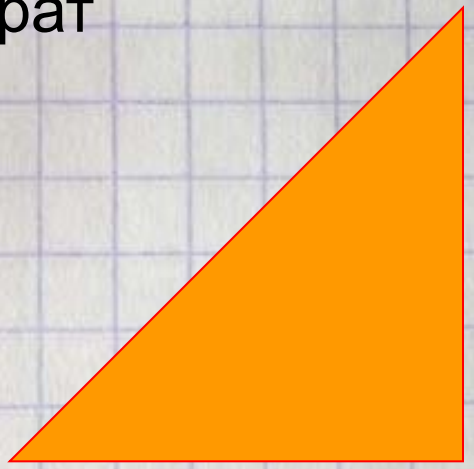

треугольник

Какая фигура называется прямоугольник?

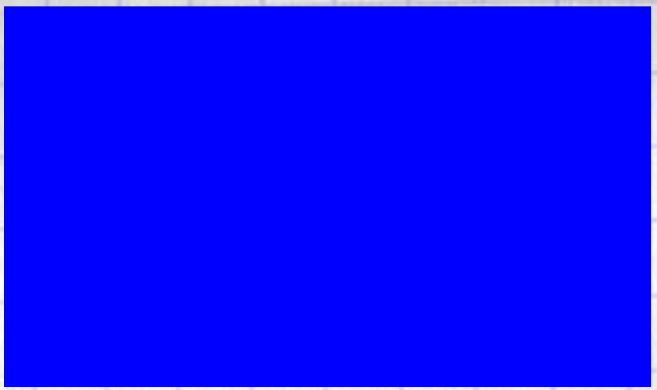

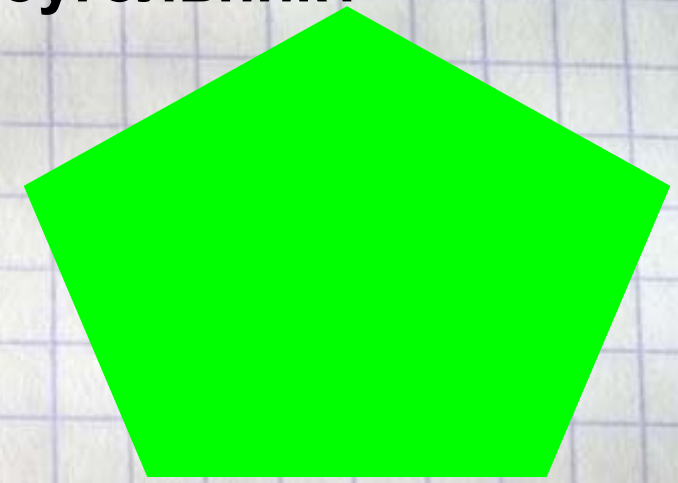

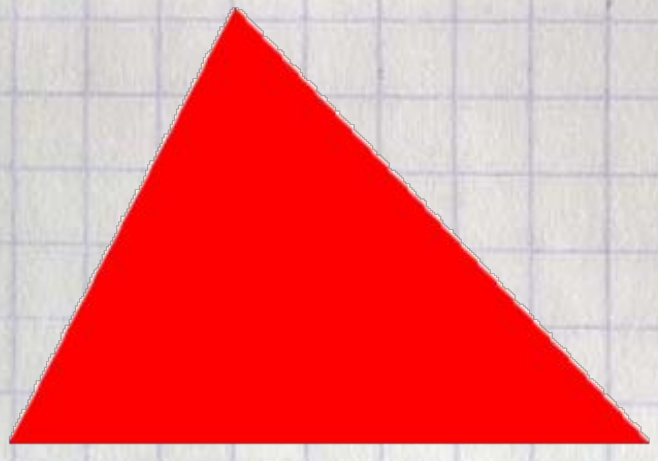

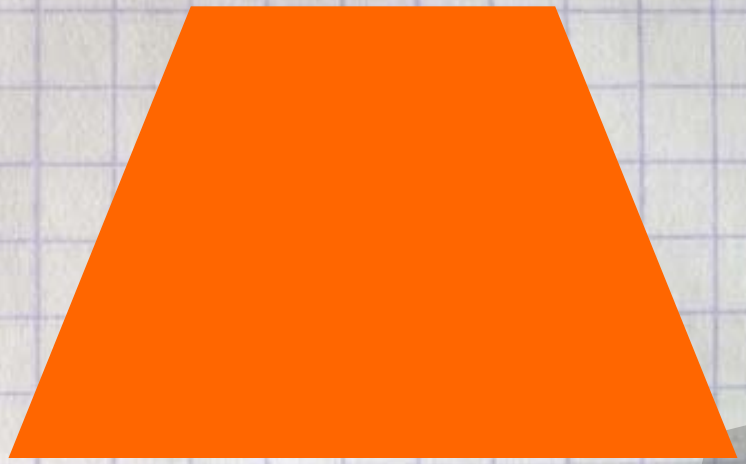

ЗАСЕЛИ ДОМИКИ ЧИСЛАМИ ТАК, ЧТОБЫ СОСЕДИ В СУММЕ ДАВАЛИ НОМЕР ДОМА.

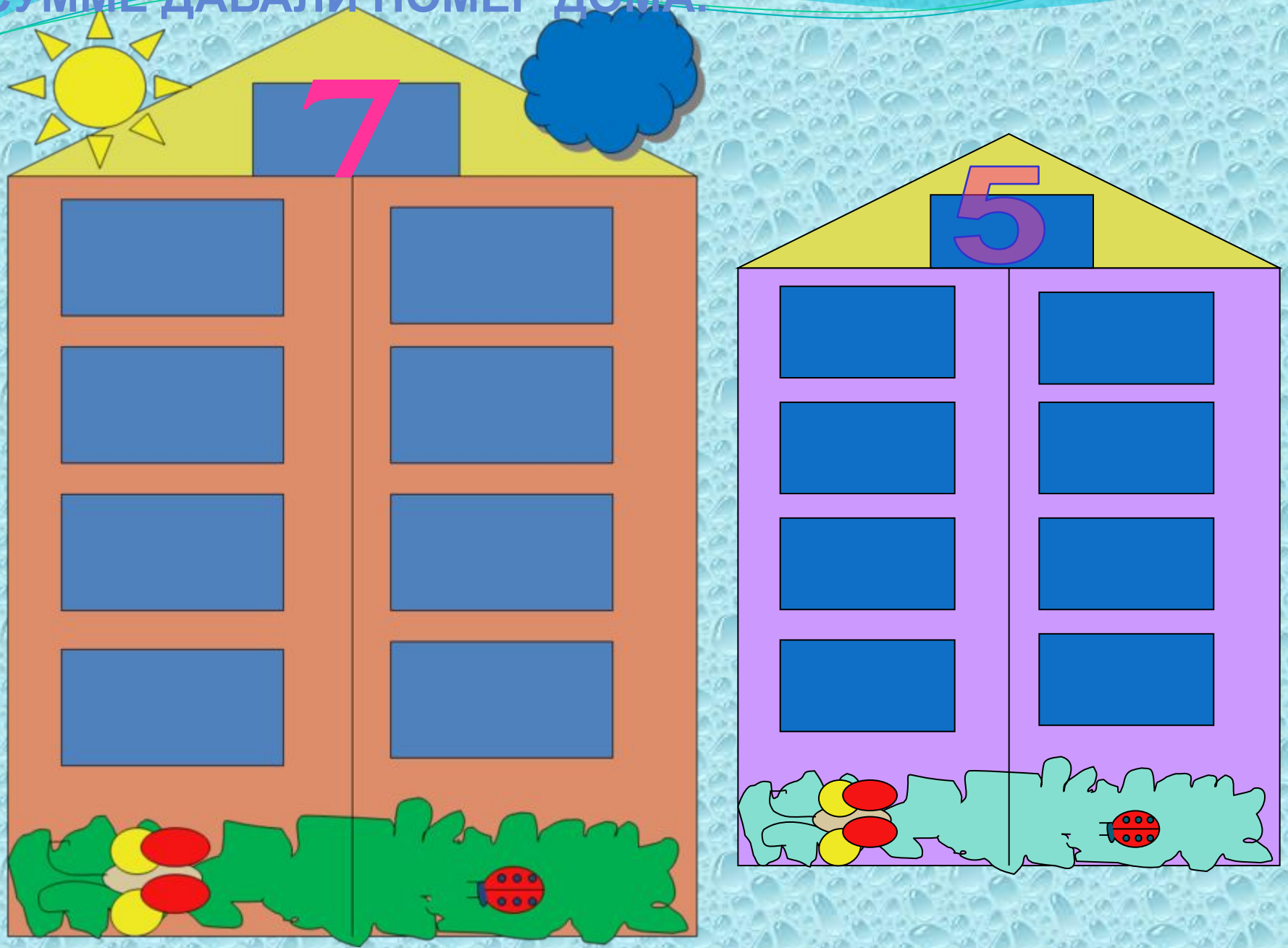

А ЗА ПРАВИЛЬНЫЕ ОТВЕТЫ ВЫ ПОЛУЧИТЕ СЛАДКИЕ АПЕЛЬСИНЫ!

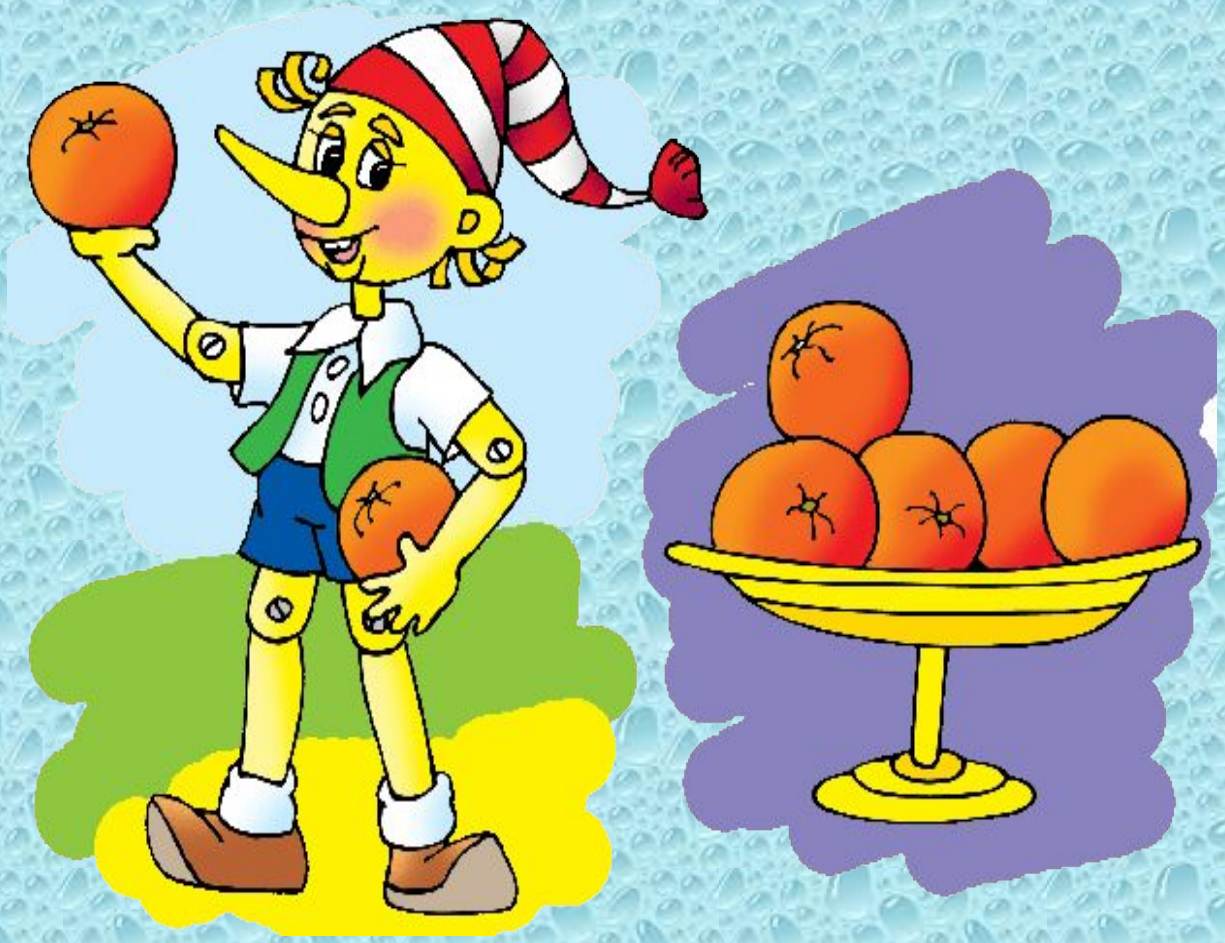

●До новых встреч

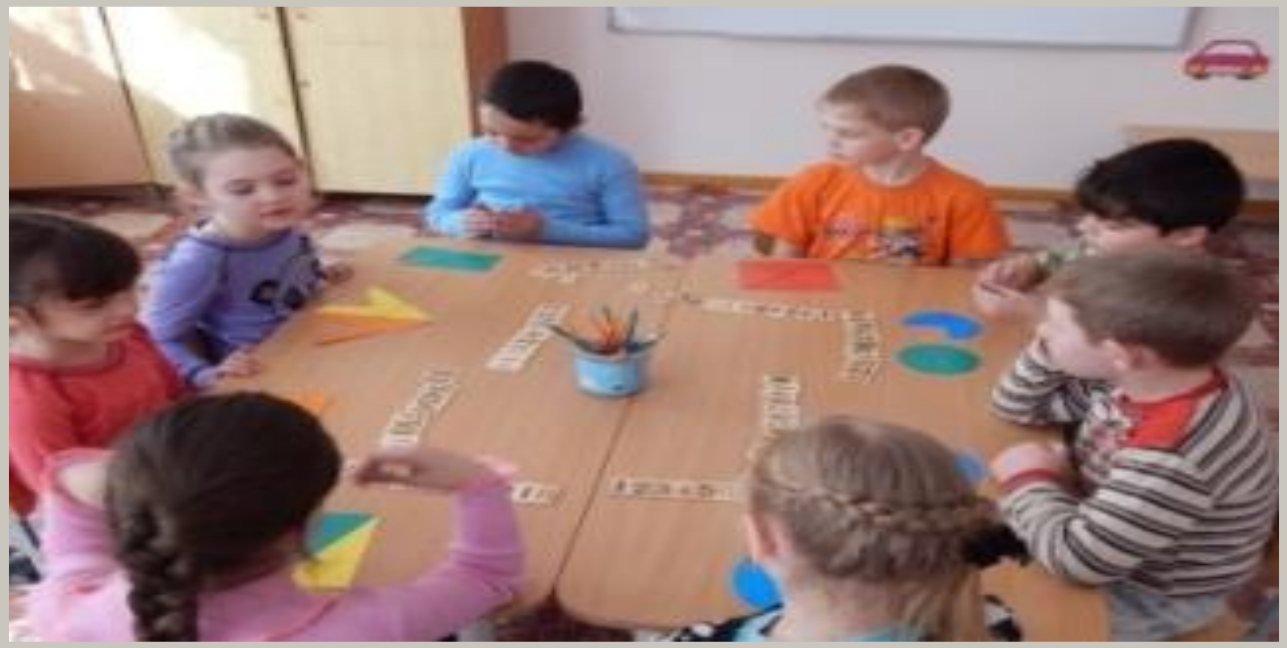