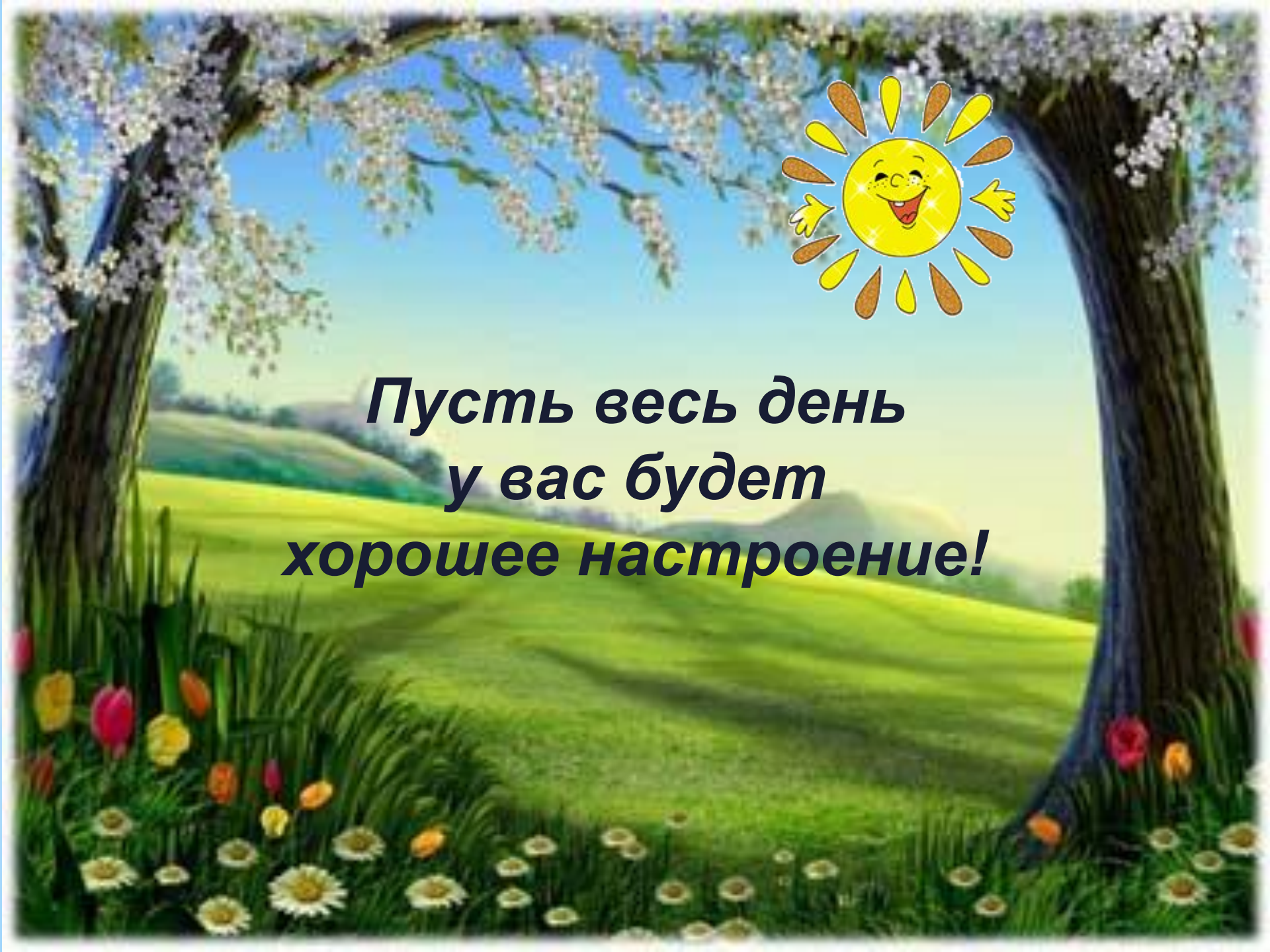
Пусть весь день
у вас будет
хорошее настроение!

Чистописание

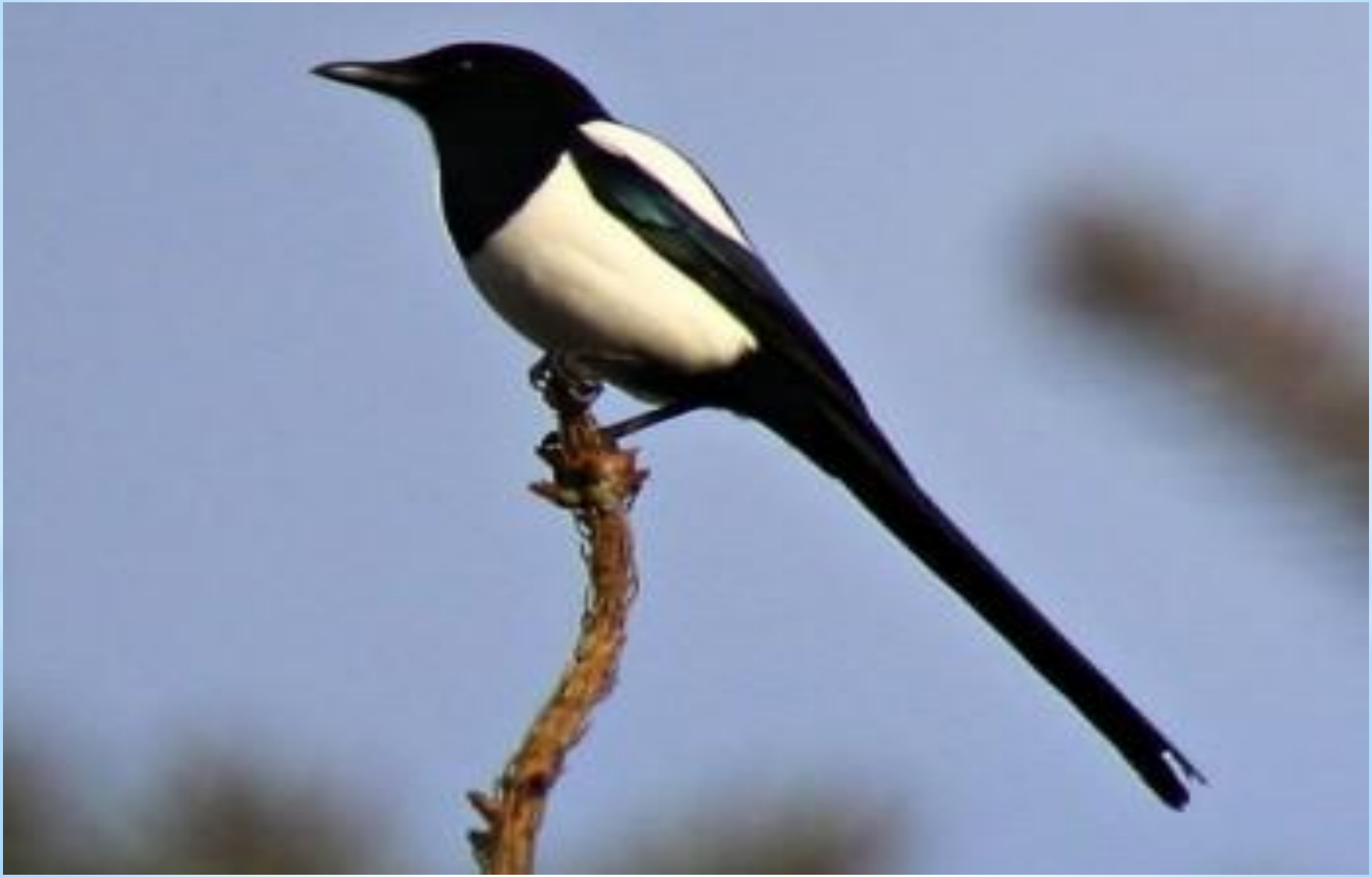

Устная разминка

Какое число пропущено?

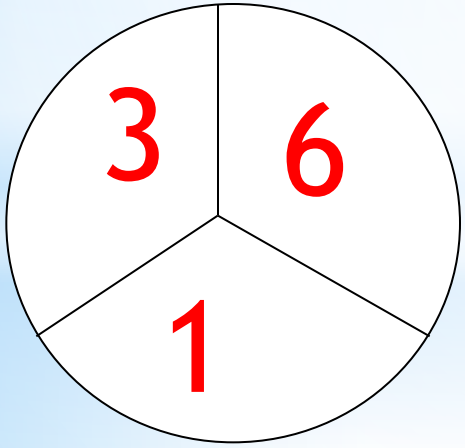

8

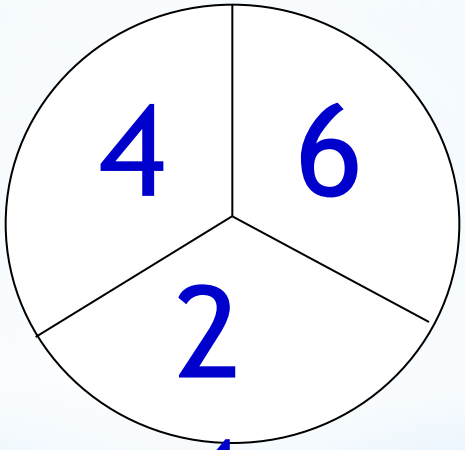

4

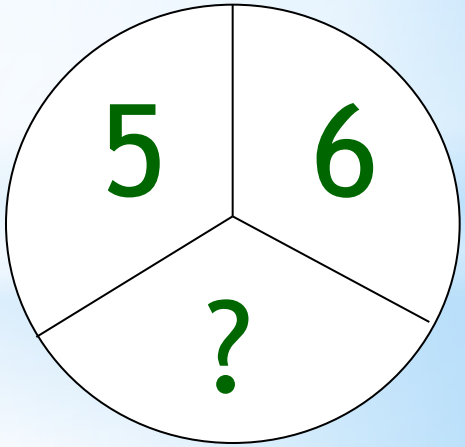

Арифметический диктант

- Увеличьте 5 в 4 раза
- Во сколько раз 45 больше, чем 9?
- Найдите произведение 7 и 8
- Уменьшите 21 на 3
- Чему равно частное 9 и 3?
- Какое число умножили само на себя и получили16?
- Уменьшаемое 36, вычитаемое 9. Чему равна разность?

20, 5, 56, 18, 3, 4, 27

Найди прямоугольник

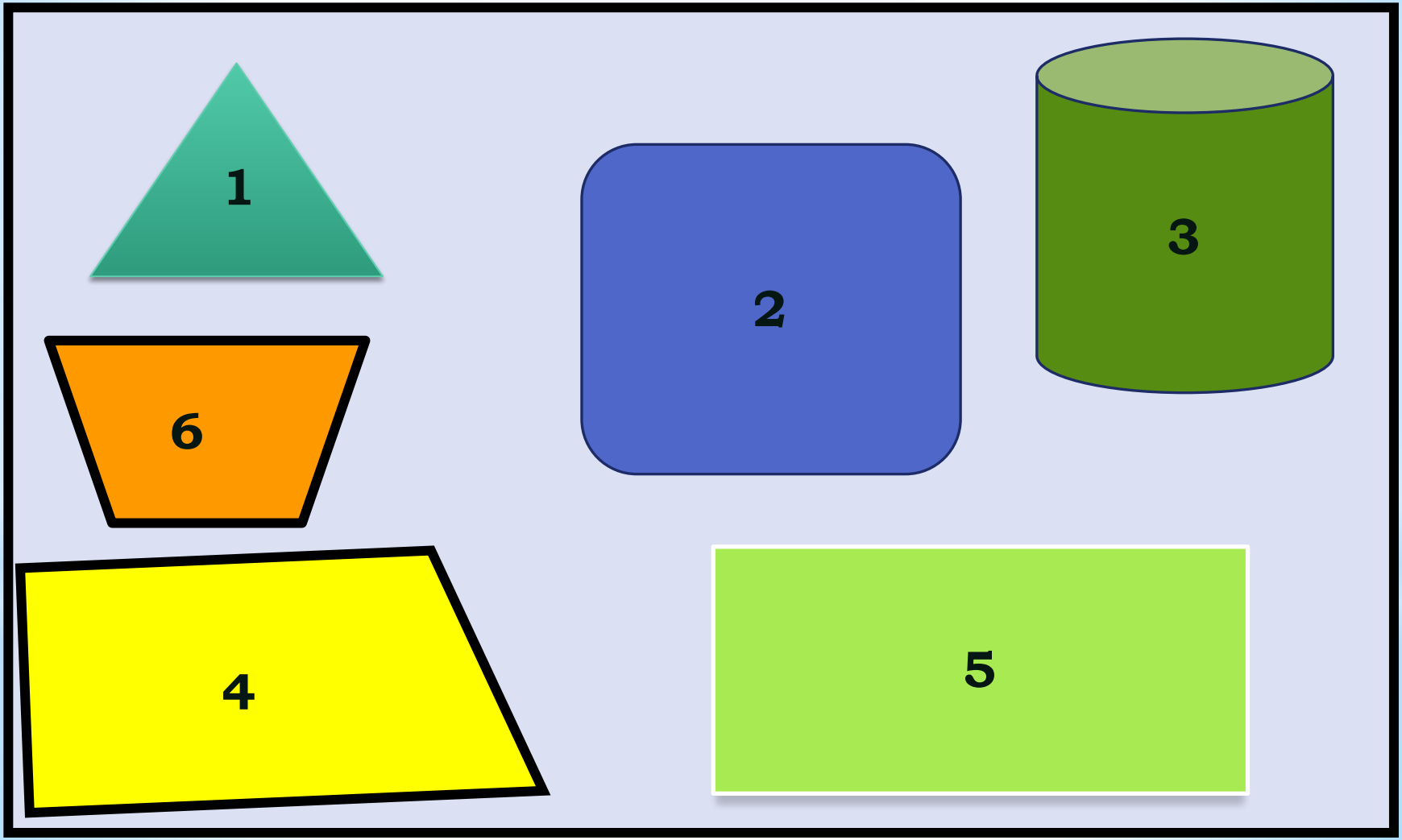

Найди прямоугольник

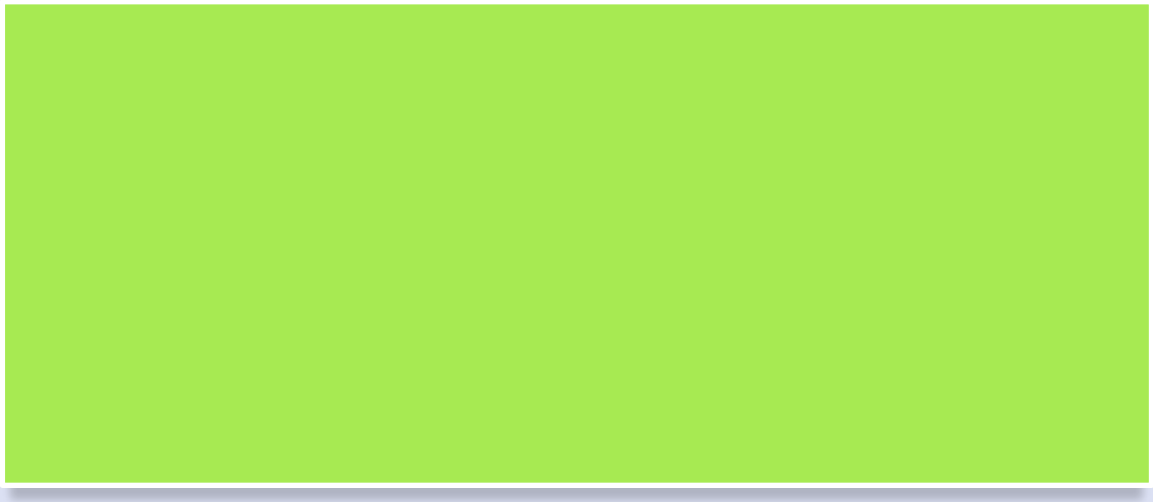

5

P = 12 см

4 см

2 см

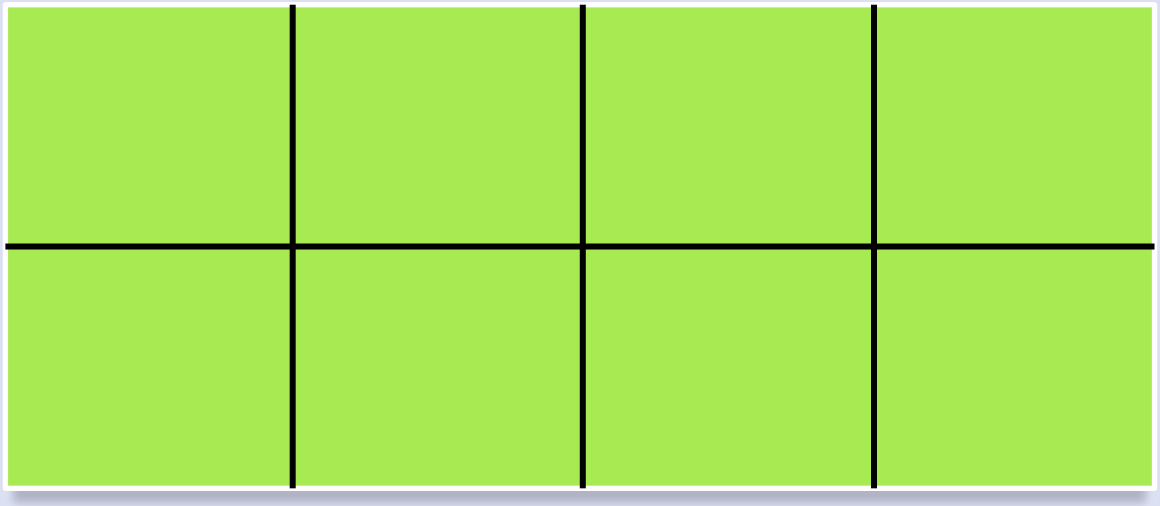

$S = 8$ см^2

4 см

2 см

Тема урока:
«Площадь прямоугольника»

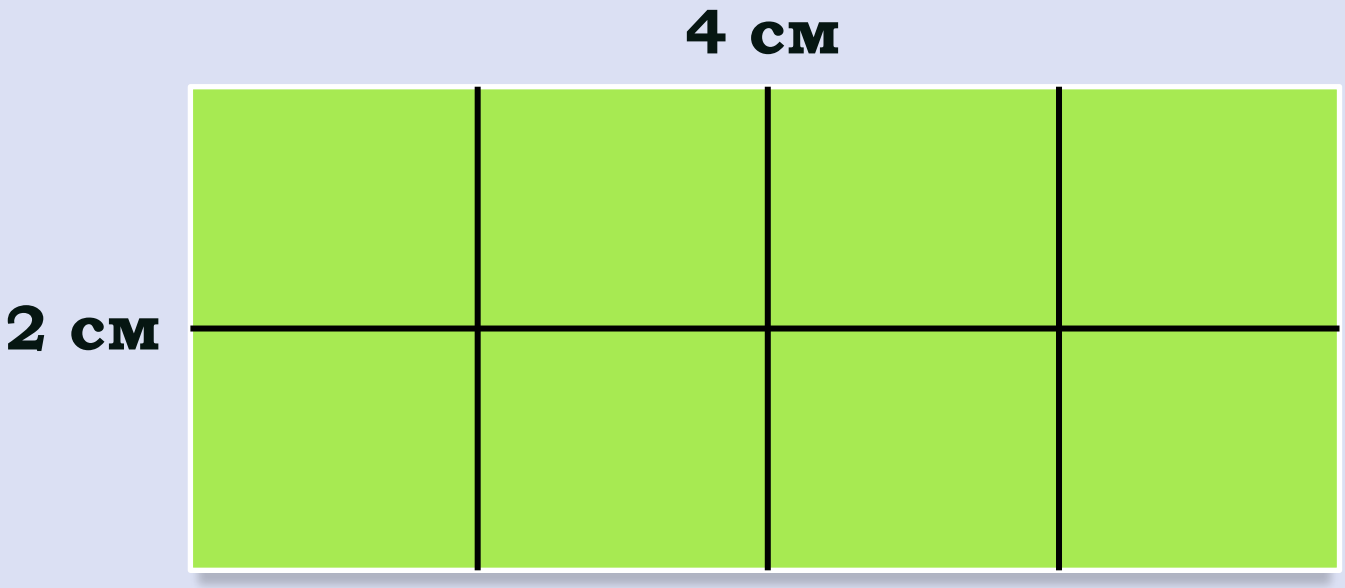

$S = 8$ см^2

$$S=a*b$$

$$S=a*a$$

Работа по учебнику

Стр.60

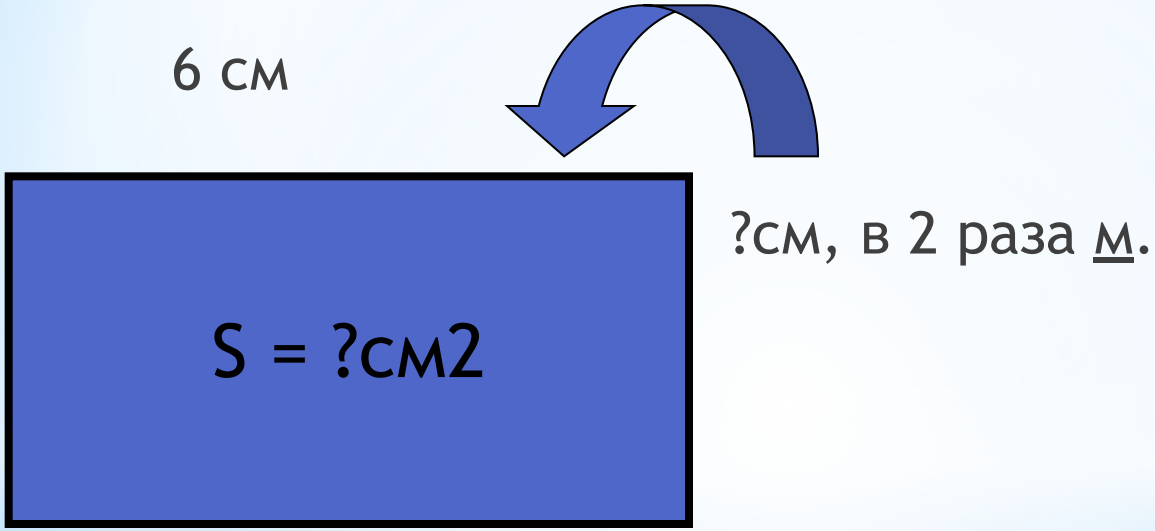

Найдите площадь прямоугольника, если его длина 6 см, а ширина в 2 раза меньше

Решение

1) 6:2=3(см) – ширина прямоугольника.
2) 6*3=18(см^2)

   Ответ: 18 см^2

Домашнее задание

Уч. с.61.

Источники

http://festival.1september.ru/

http://nsportal.ru/