Земля –

наш

общий дом.

Земля

Строение Земли

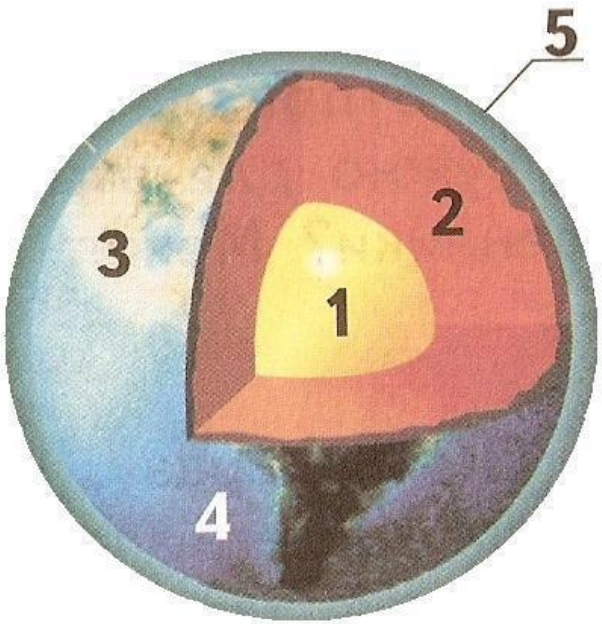

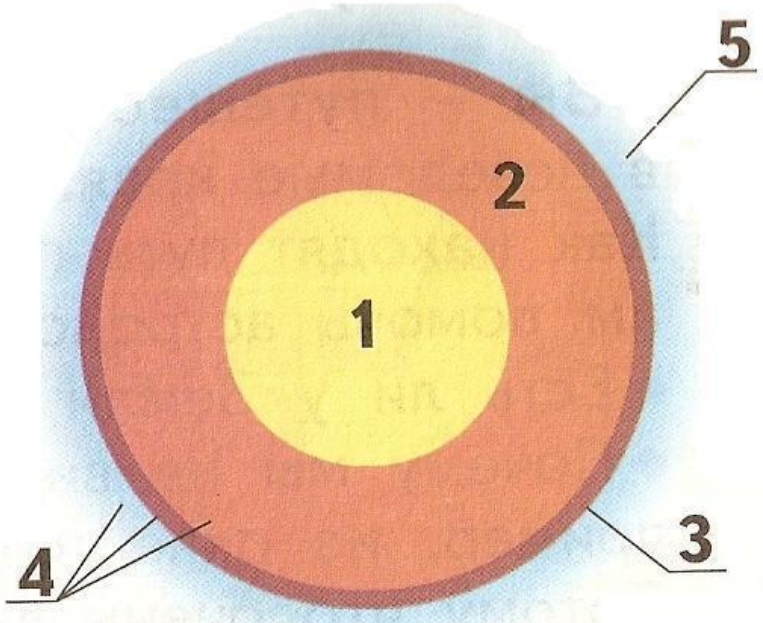

Литосфера -

- Все воды Земли
- Земная кора и верхняя часть мантии
- Воздушная оболочка Земли

Гидросфера

- Водная оболочка Земли
- Воздушная оболочка Земли
- Земная кора и верхняя часть мантии

Атмосфера

- Водная оболочка Земли
- Земная кора и верхняя часть мантии
- Воздушная оболочка Земли

Географическая оболочка Земли

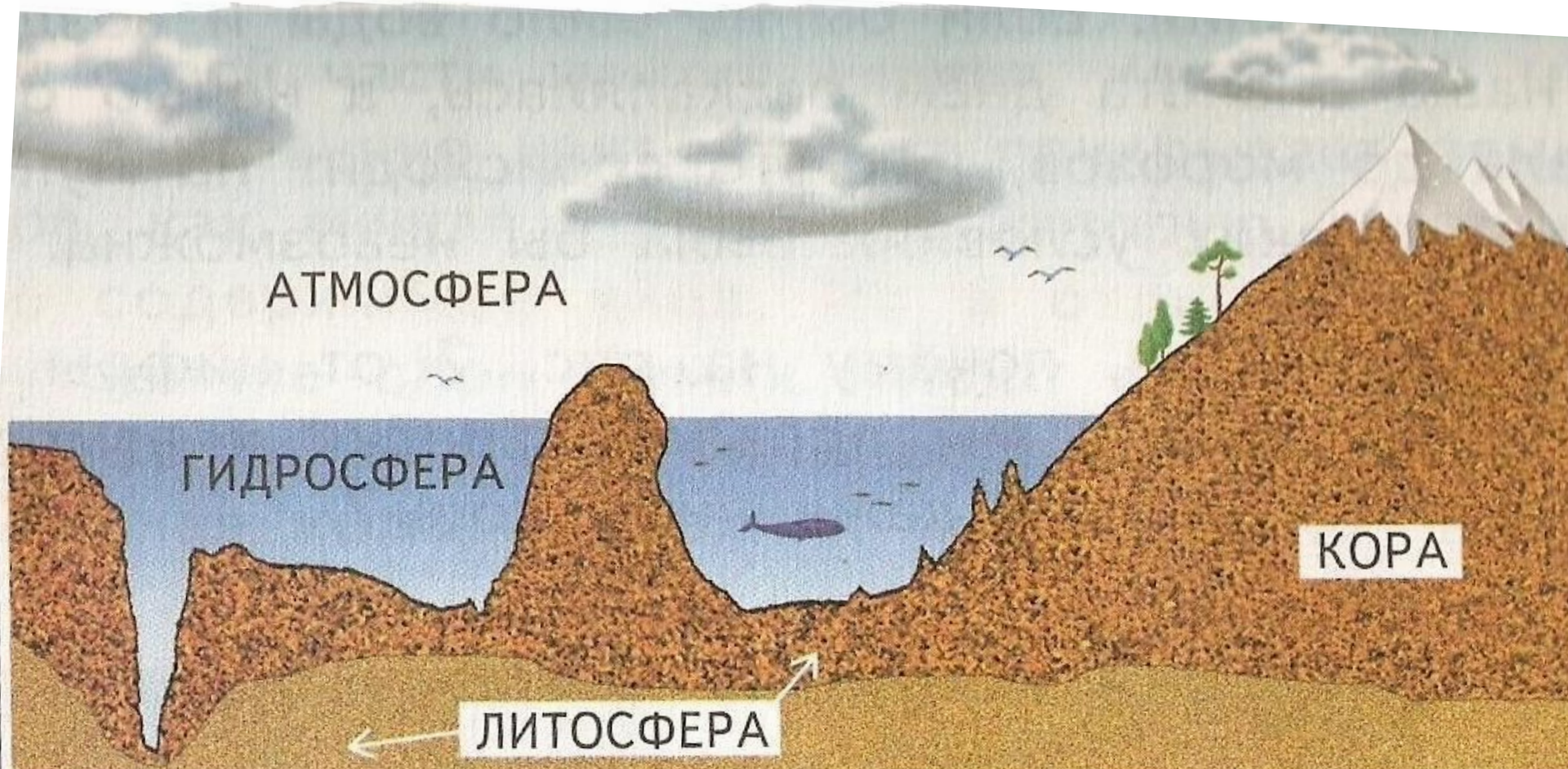

Открытие шарообразности Земли

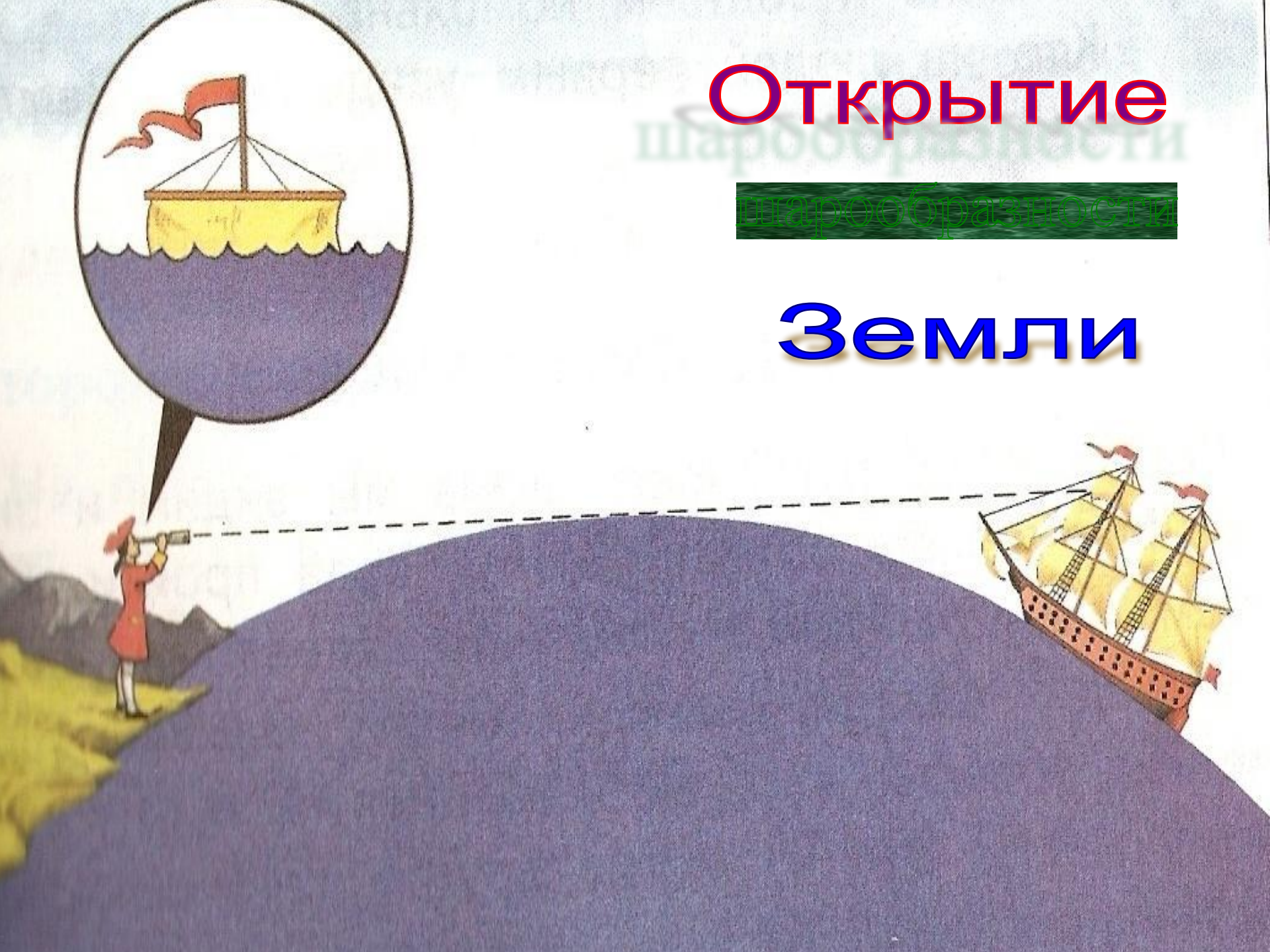

Горизонт

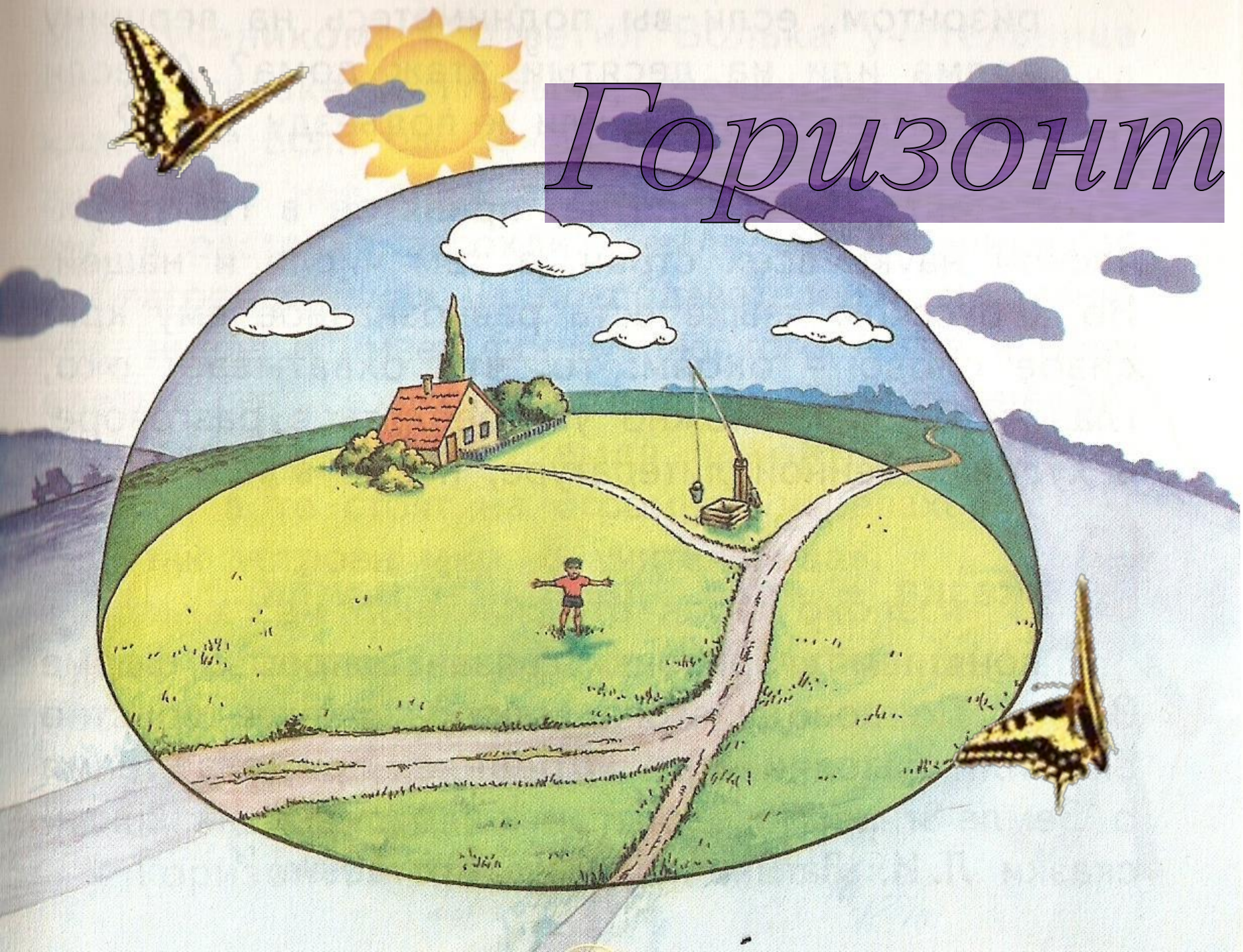

Стороны горизонта

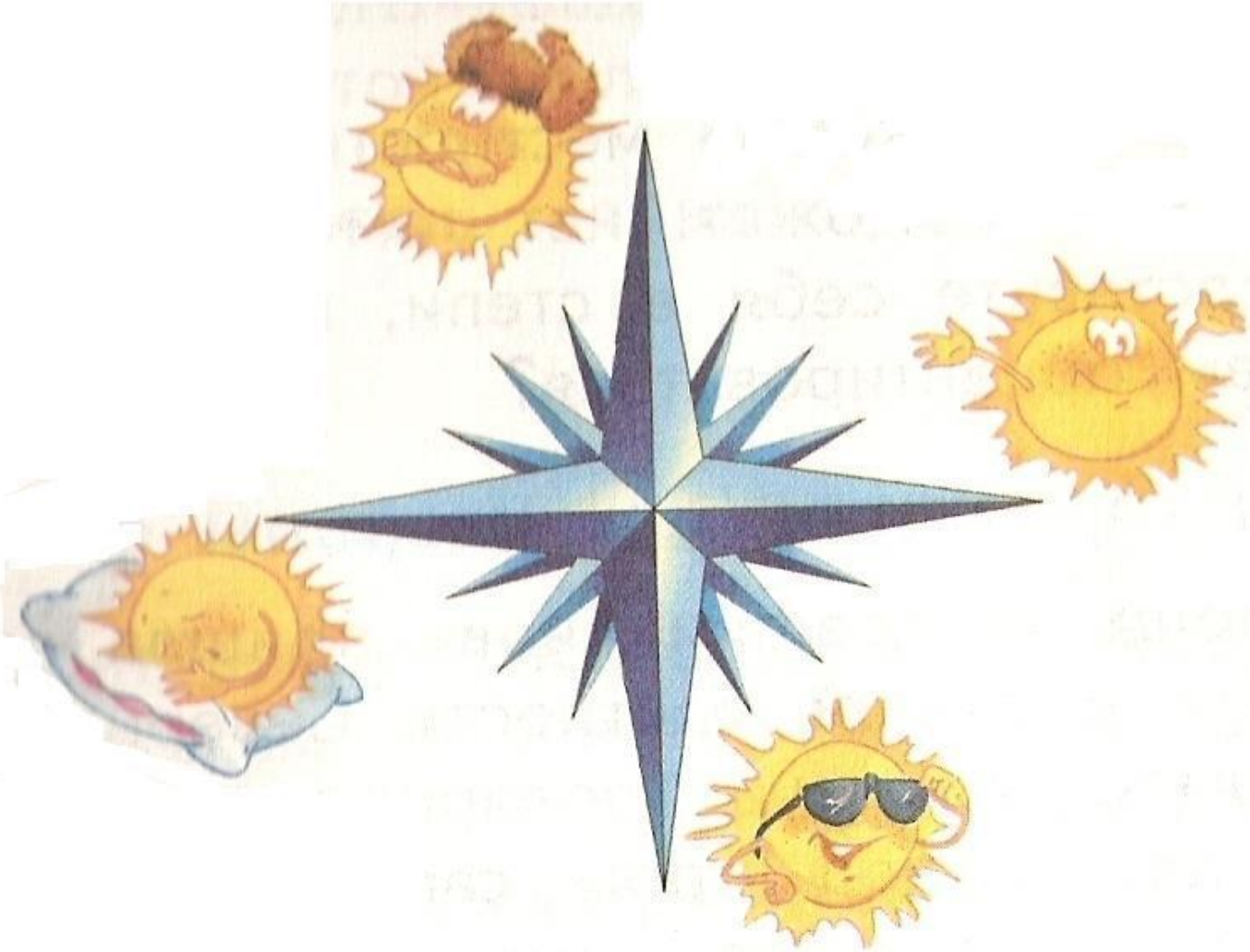

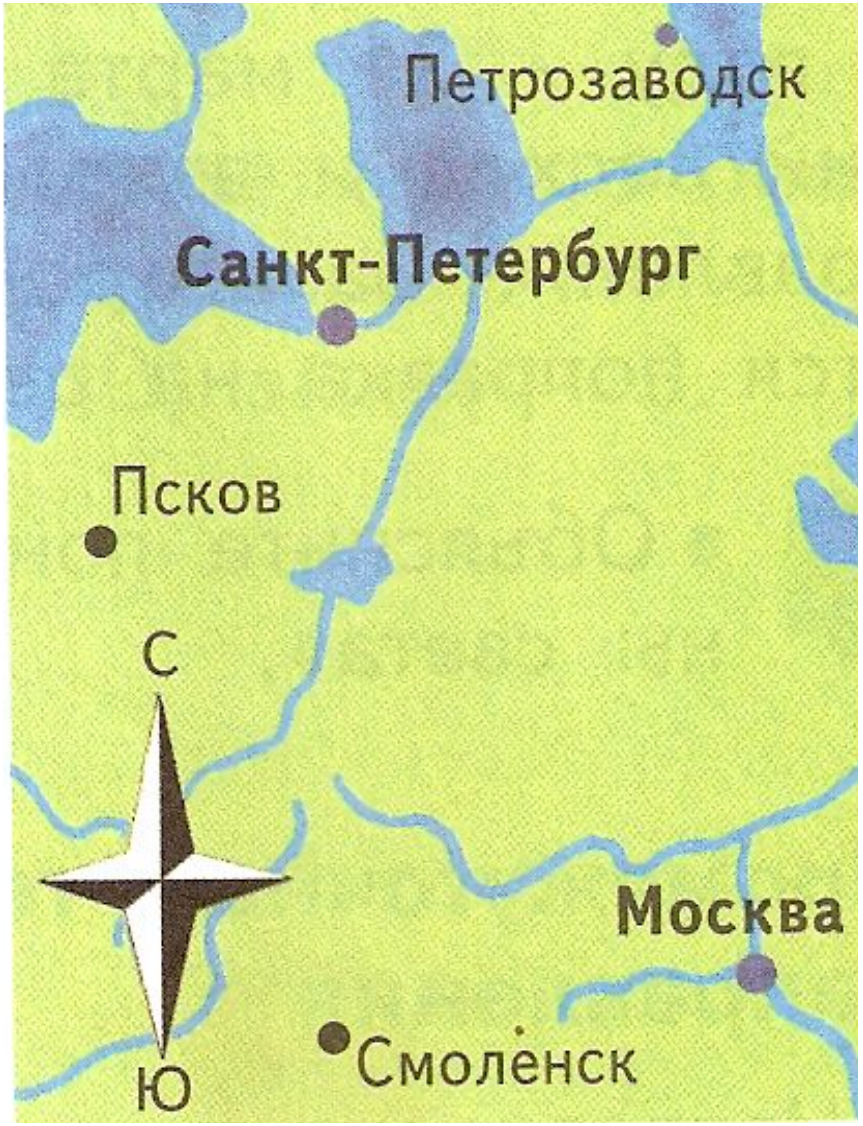

Определите по карте положение городов:

Псков, Смоленск, Петрозаводск

по отношению к Санкт – Петербургу.

Определите их положение **по отношению к** Москве.

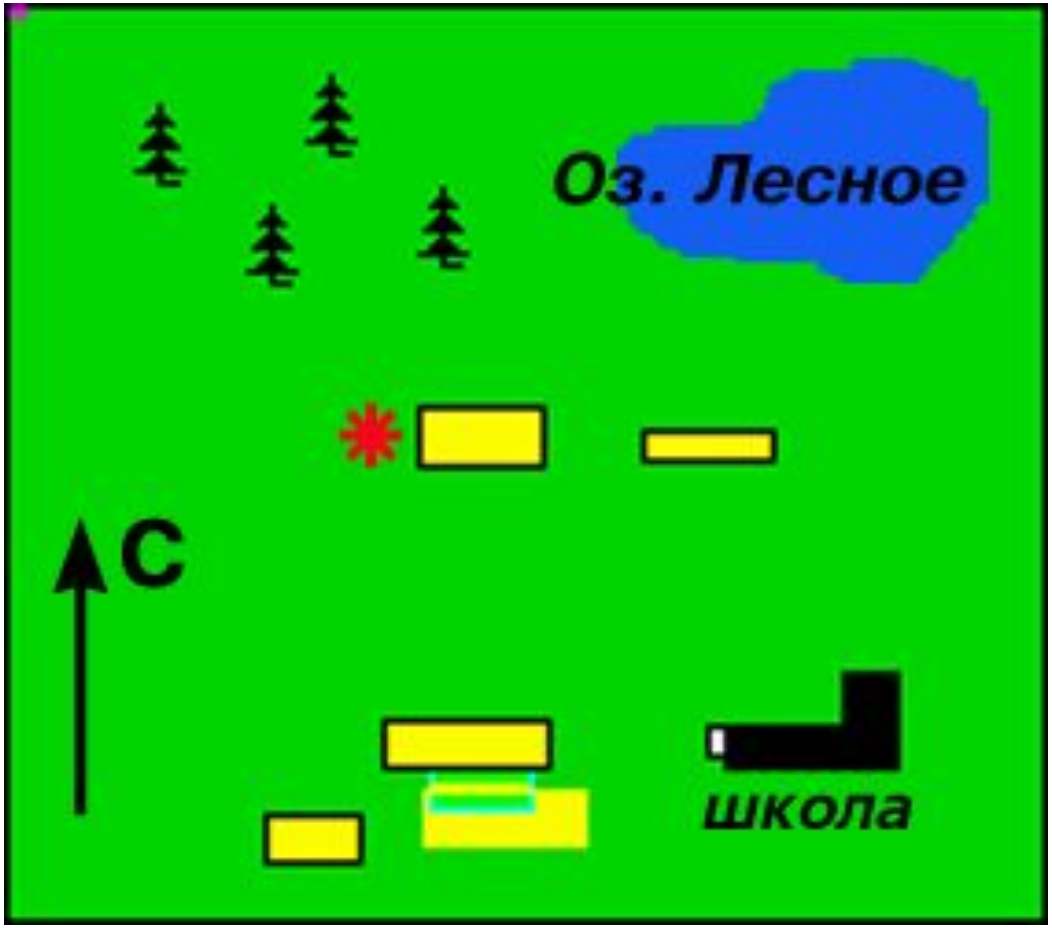

Петя отправился из пункта, обозначенного значком *, на юго-восток. Что он должен взять с собой?

А) Удочку

Б) Учебники

В) Корзинку

Карта полушарий

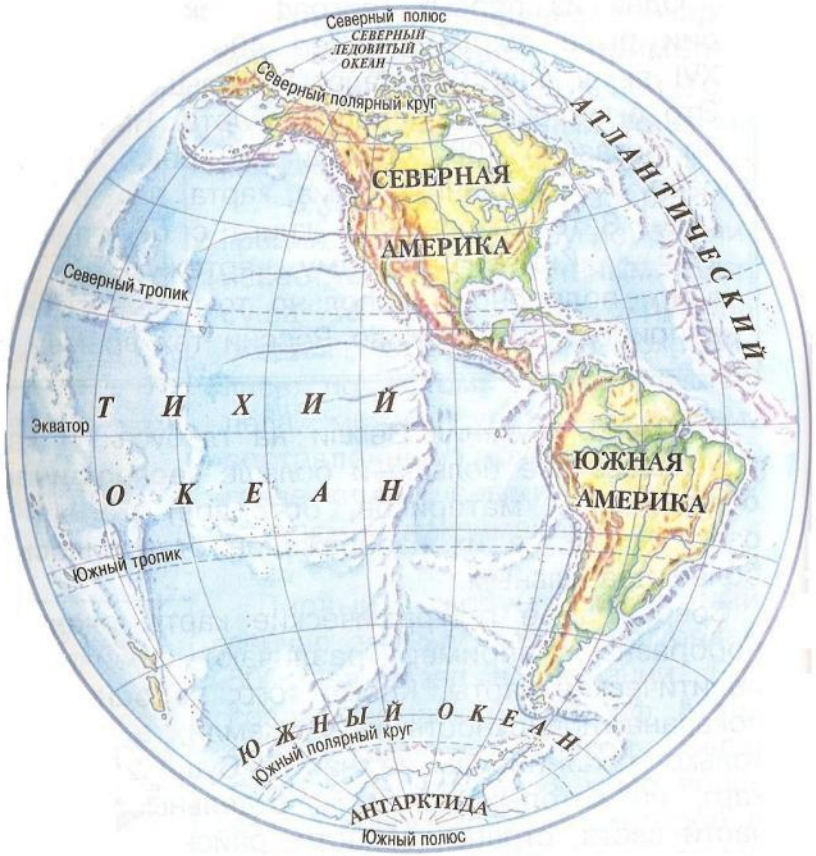

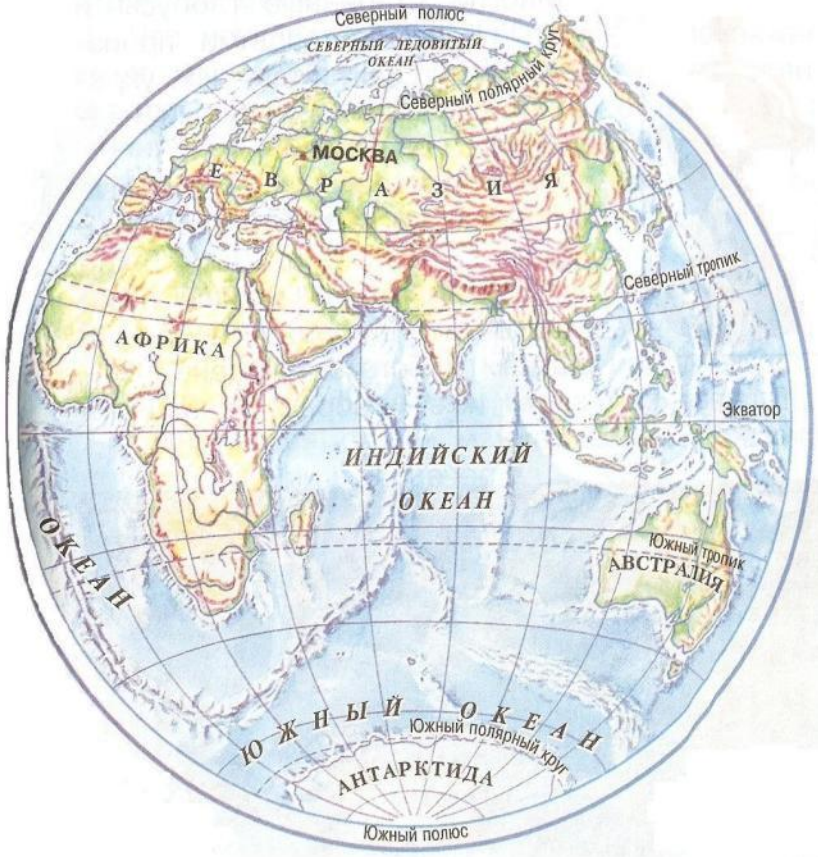

Рельеф

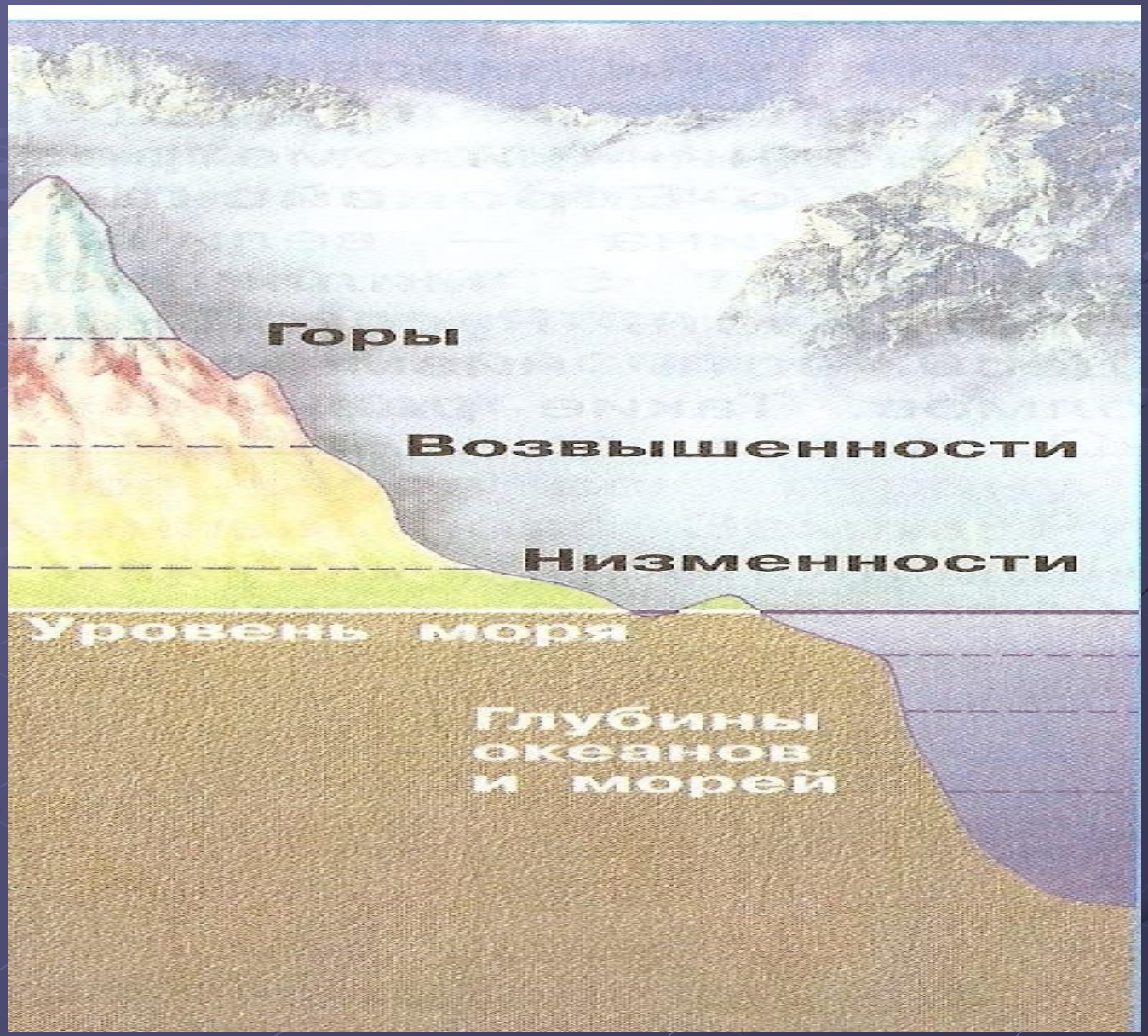
Горы
Возвышенности
Низменности
Уровень моря
Глубины океанов и морей

Ландшафт

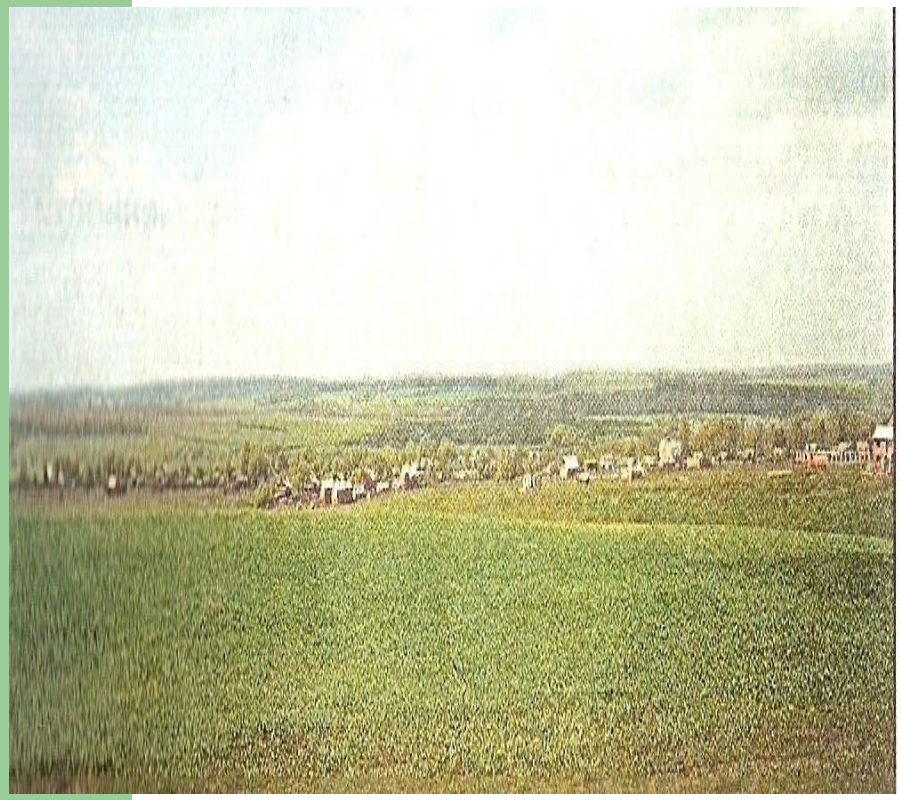

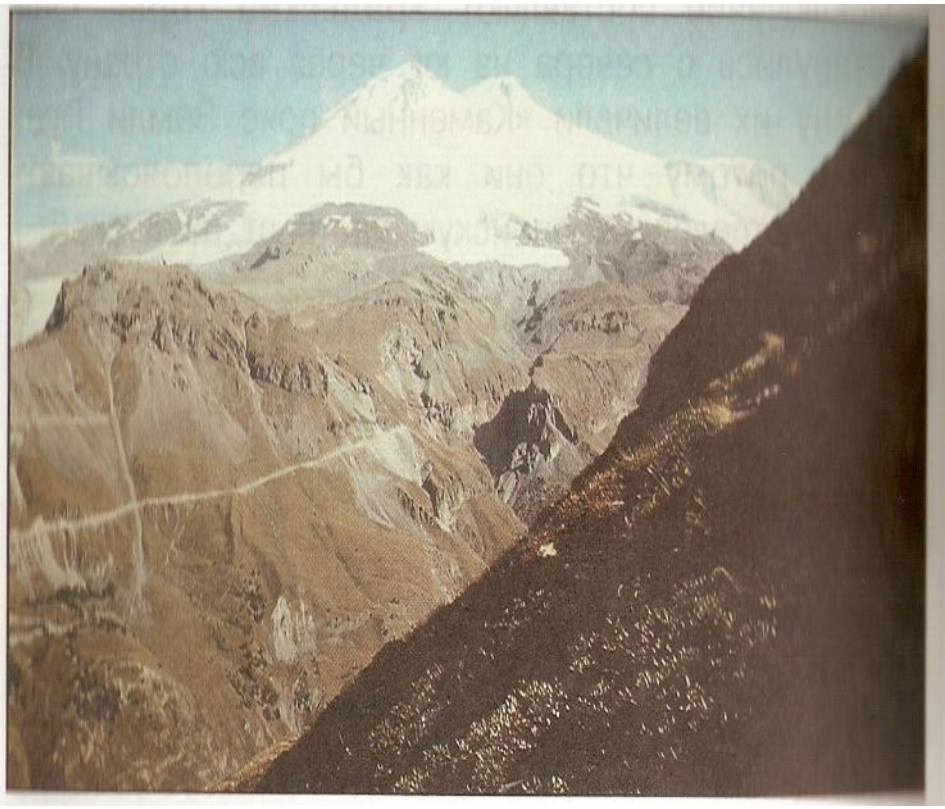

Спасибо

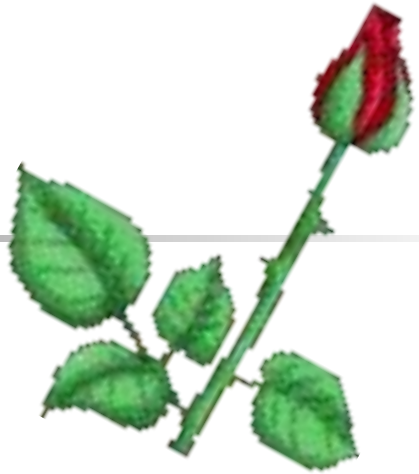

за

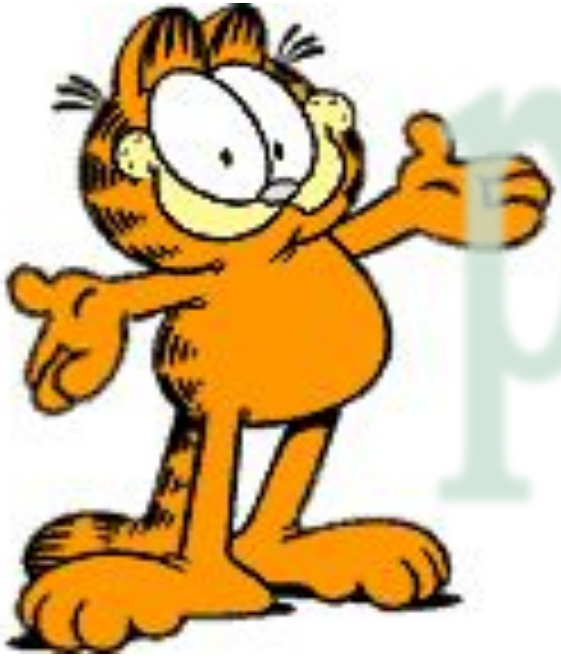

работу!

Ответ неверный

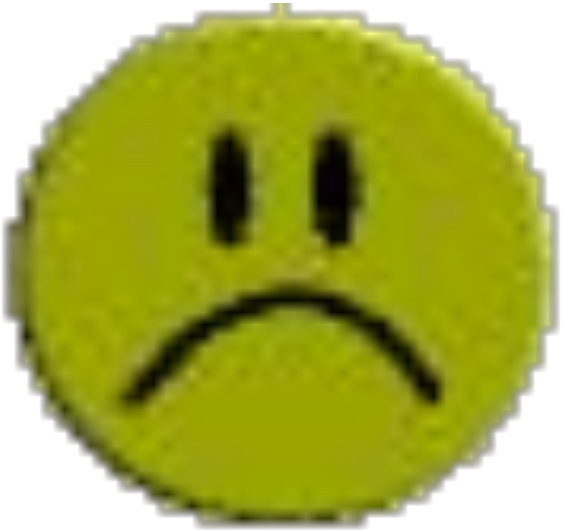

Ответ неверный

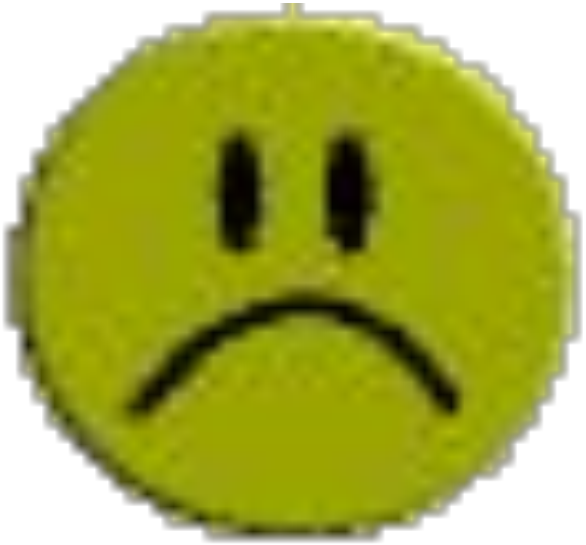

ОтветОтвет неверный

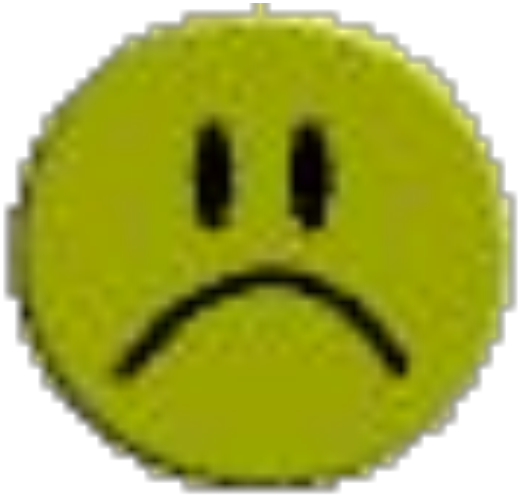

Ответ Ответ

неверный

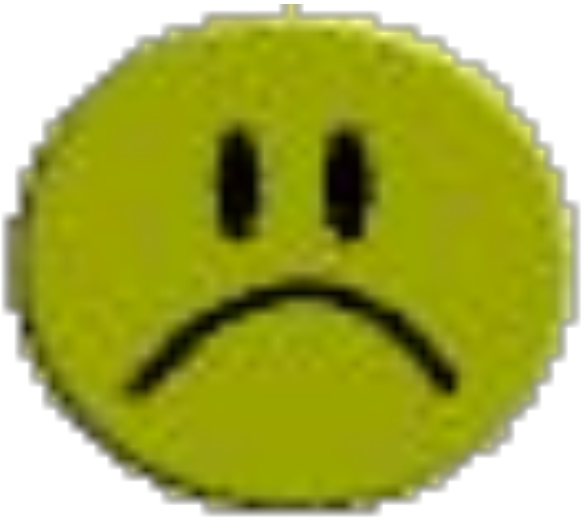

Ответ Ответ

неверный

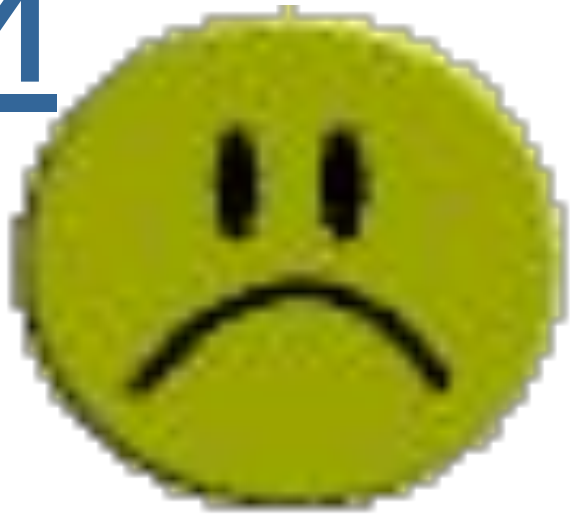

Умница, всё правильно!