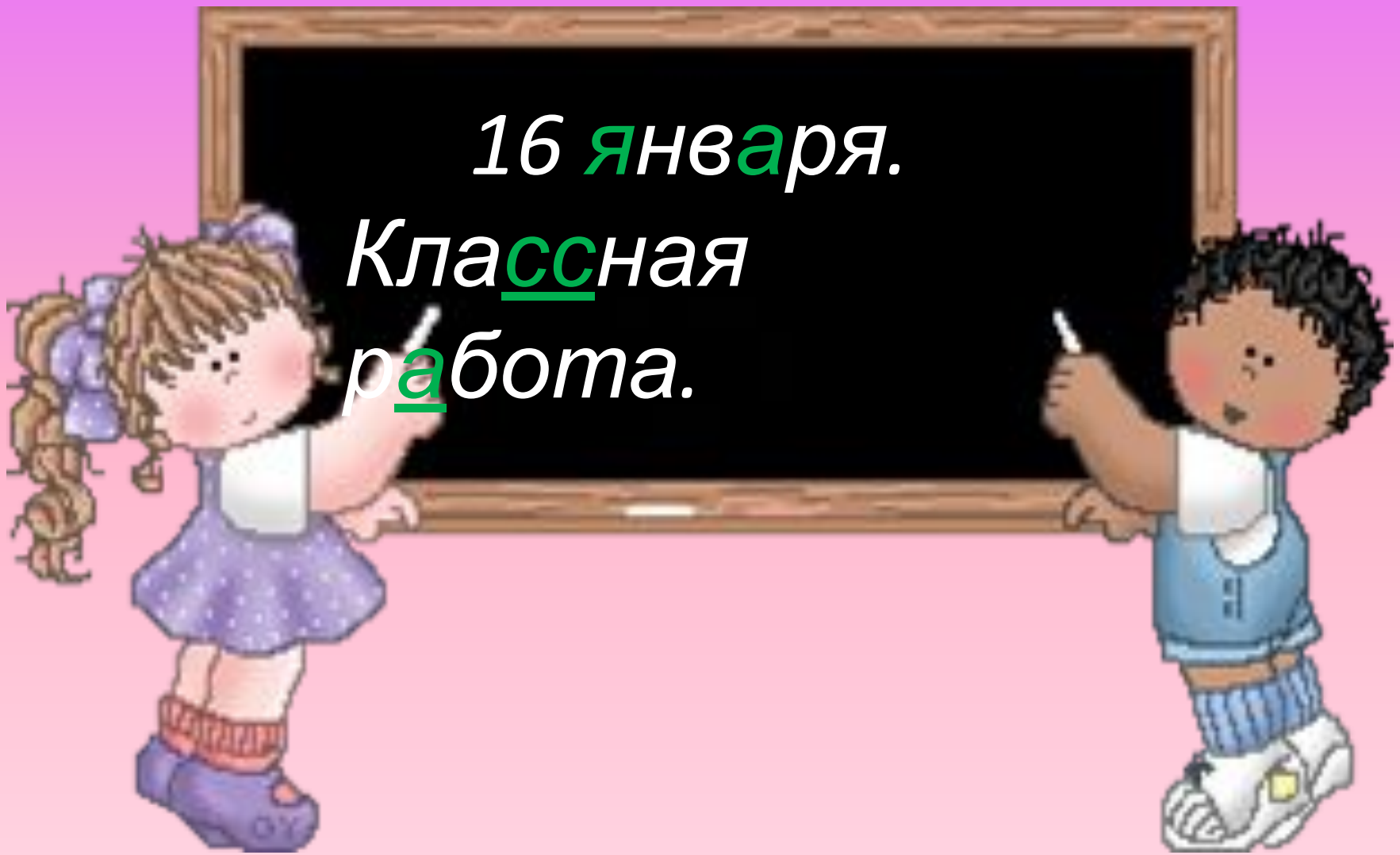

16 января.

Классная работа.

Разделите на группы

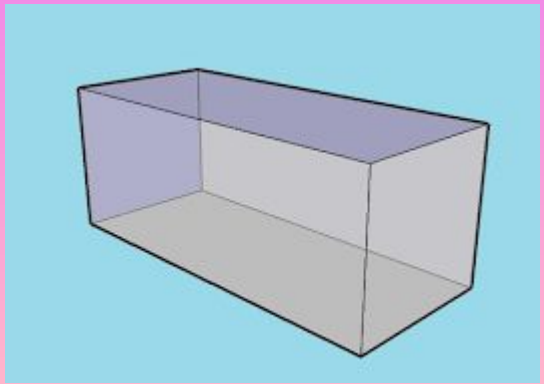

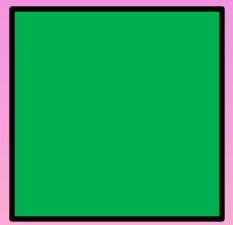

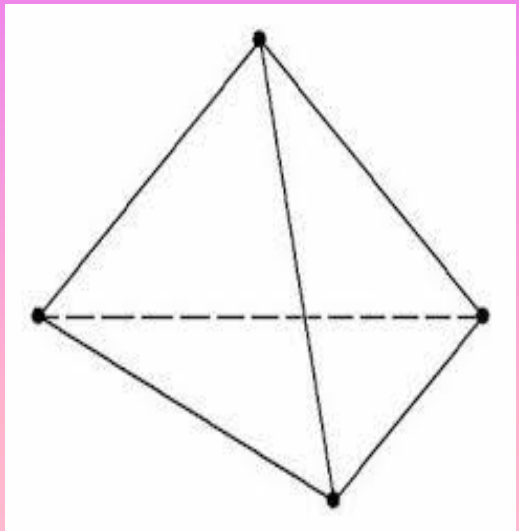

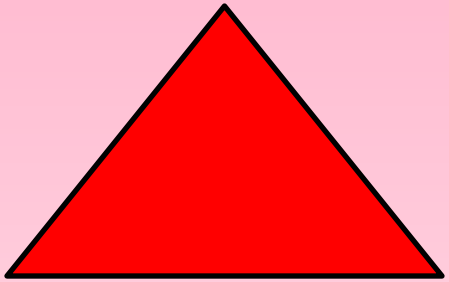

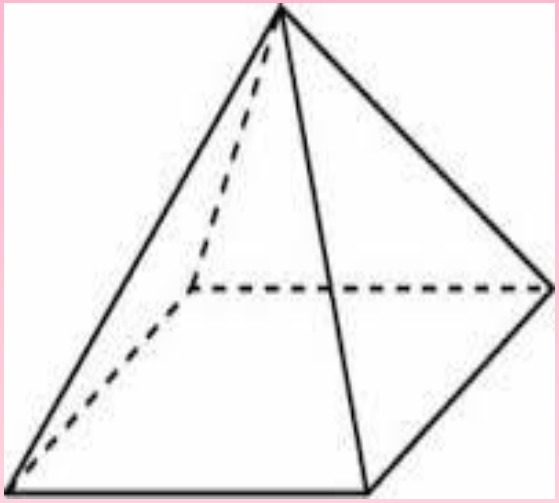

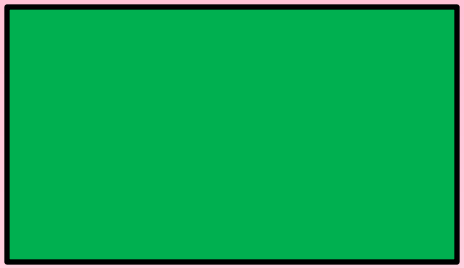

Плоские геометрические фигуры

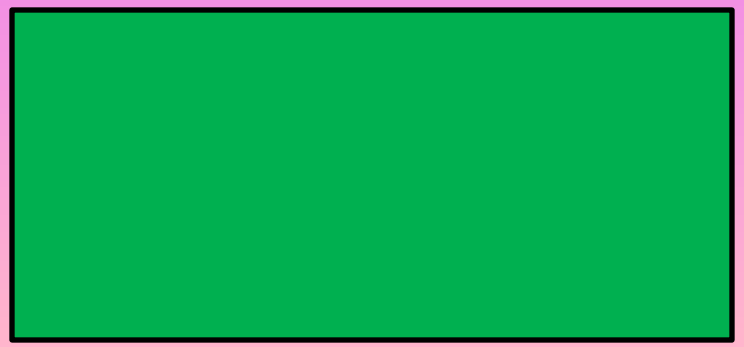

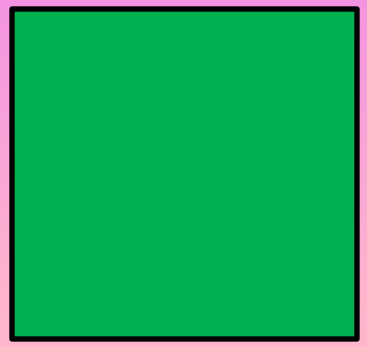

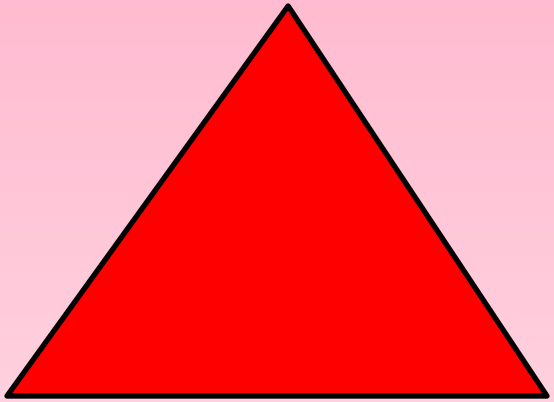

Физкультминут

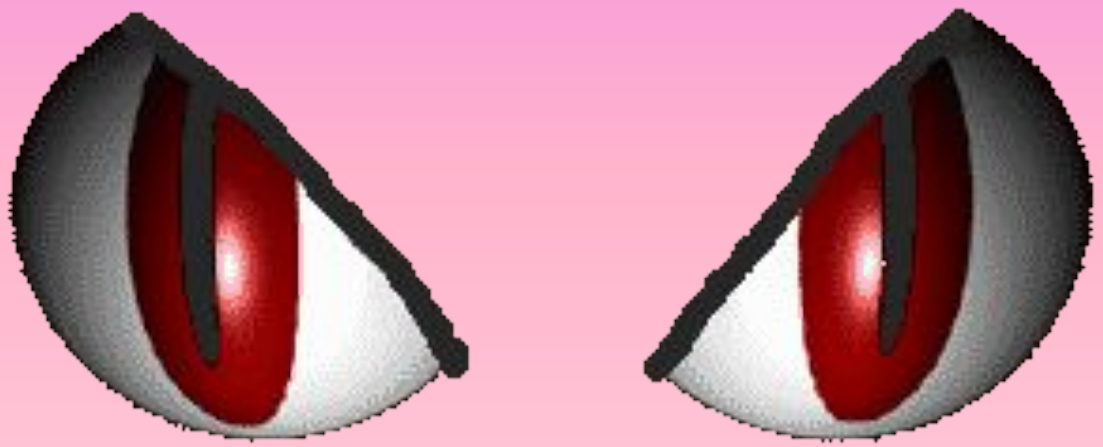

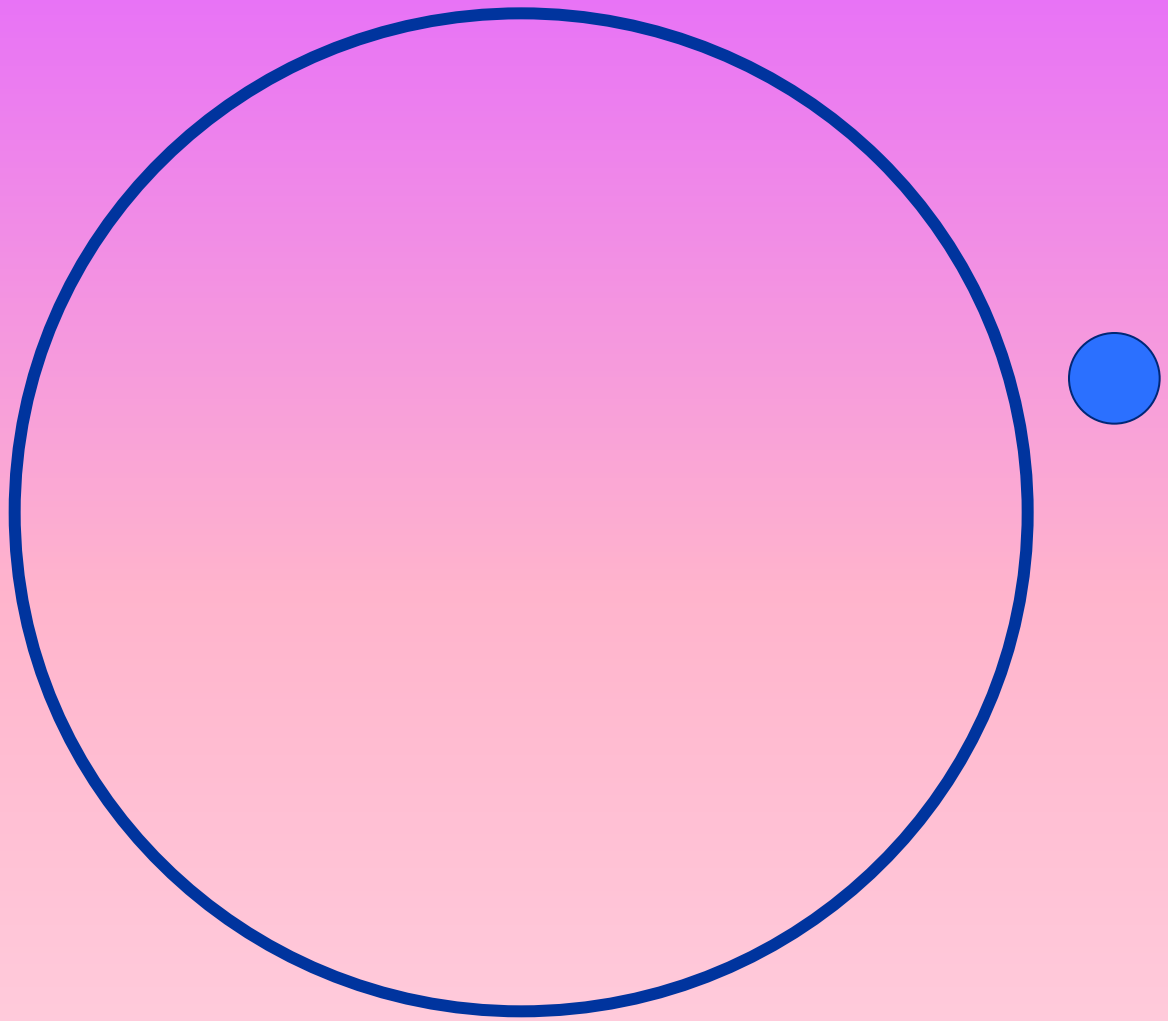

для глаз

Берегите зрен

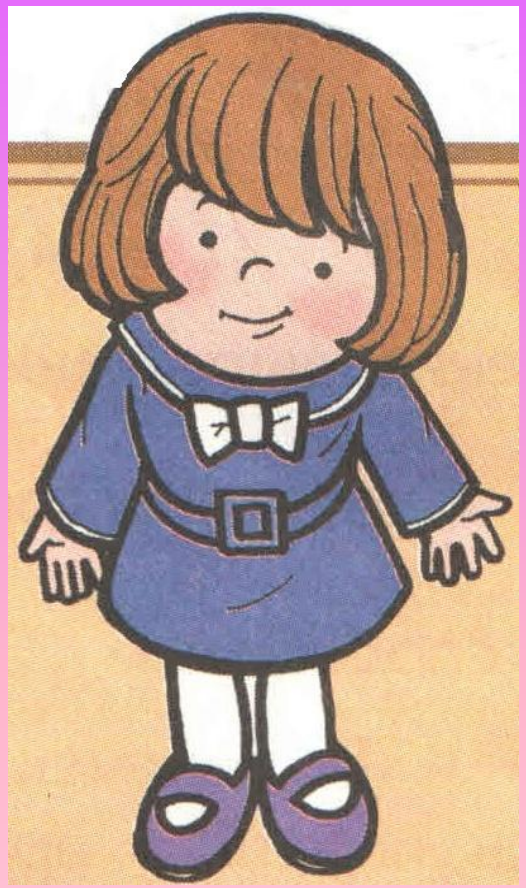

?

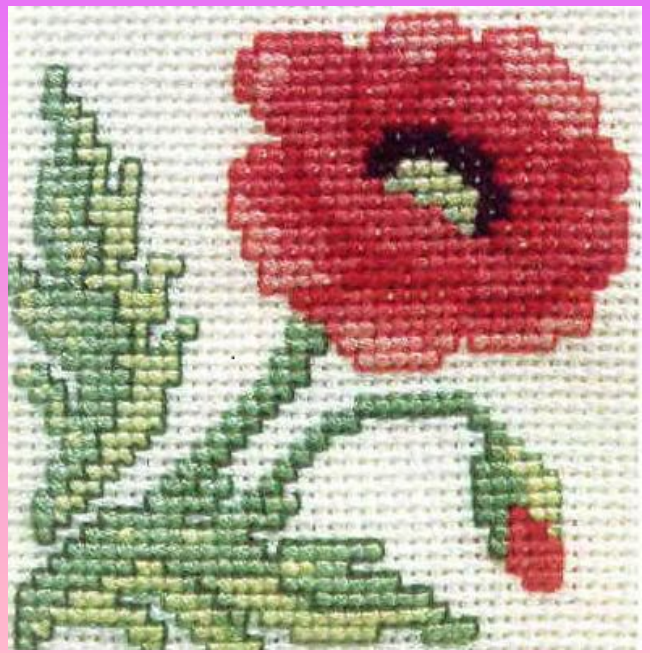

10+10+10+10= 40 (см)

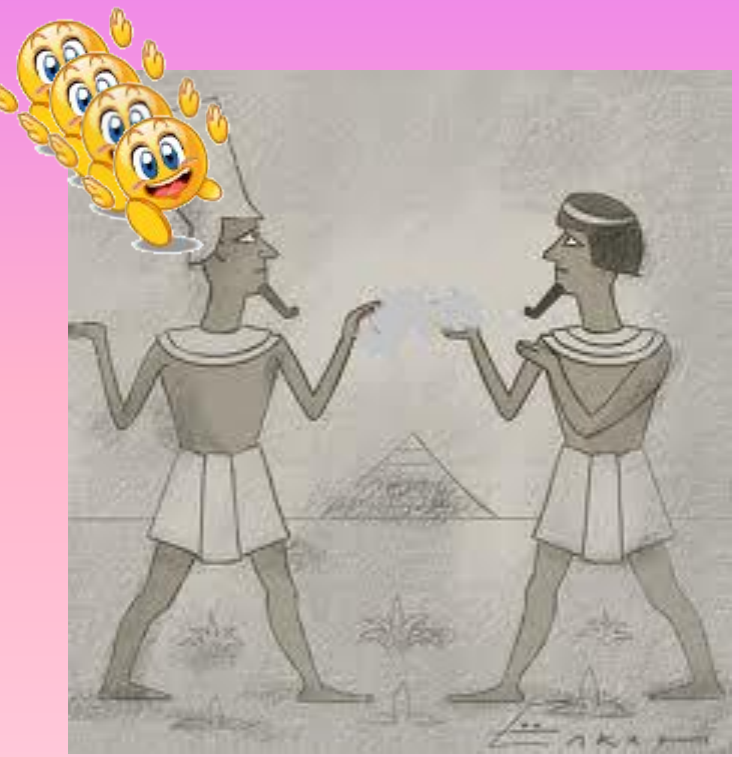

В древнем Египте границы земельных участков измеряли ходьбой. Египтяне шли по границе своего участка и измеряли его. Так и появилось слово:

пире – ходить,

метрос – измерять

ПЕРИМЕТР

Периметр

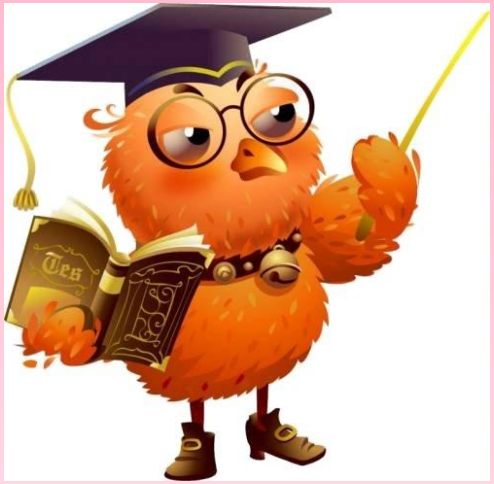

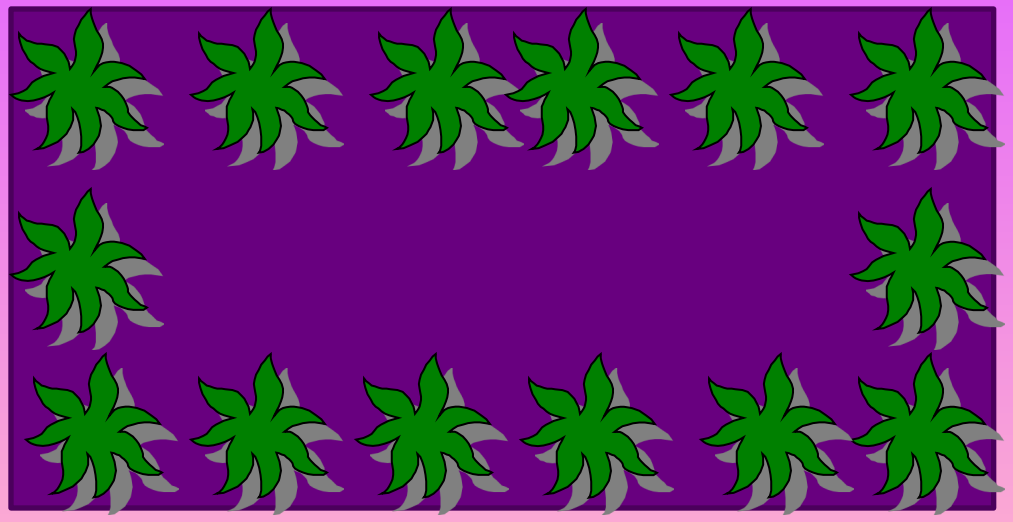

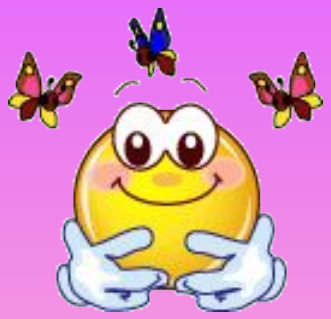

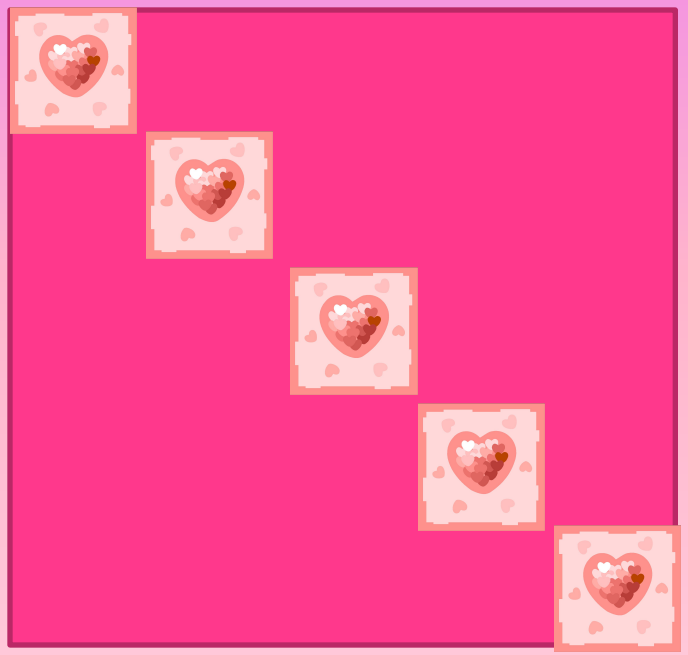

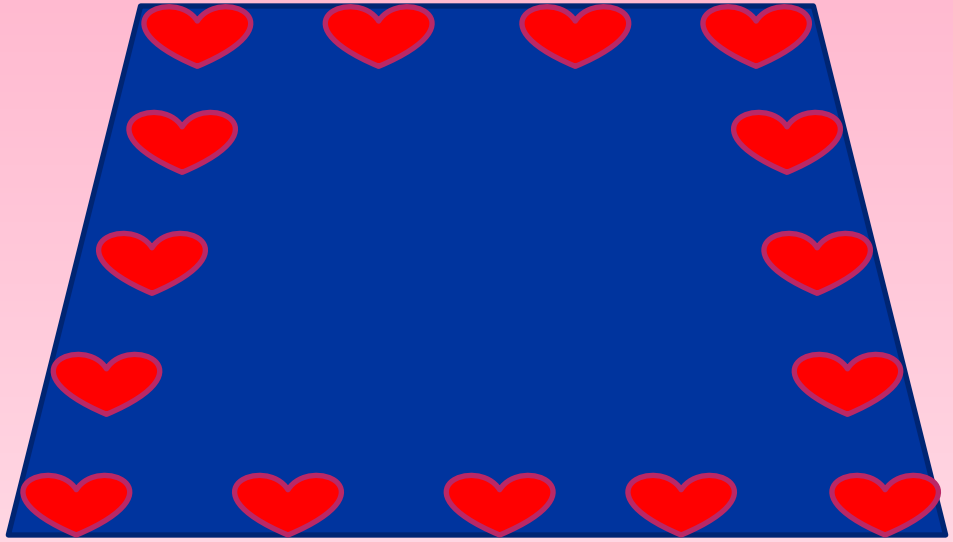

«НАЙДИ ОШИБКУ»

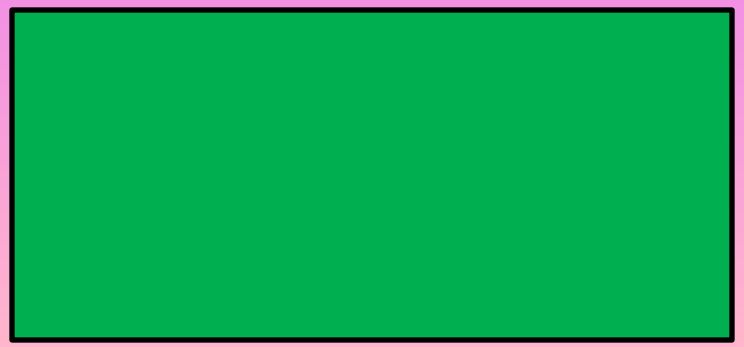

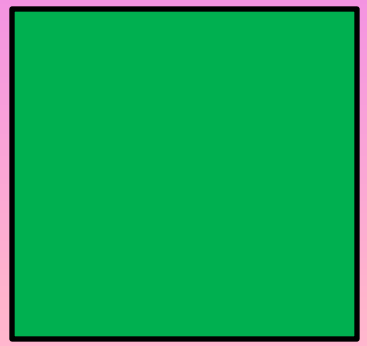

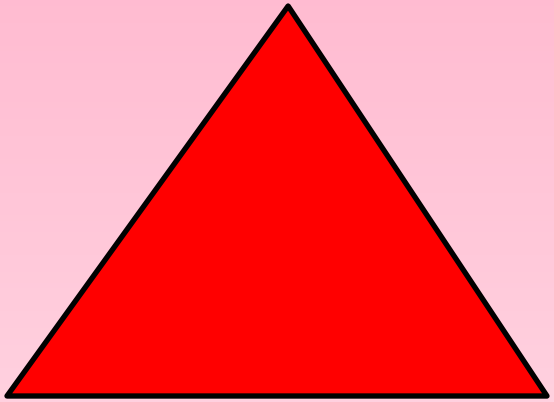

Плоские геометрические фигуры

Применяем новые знания

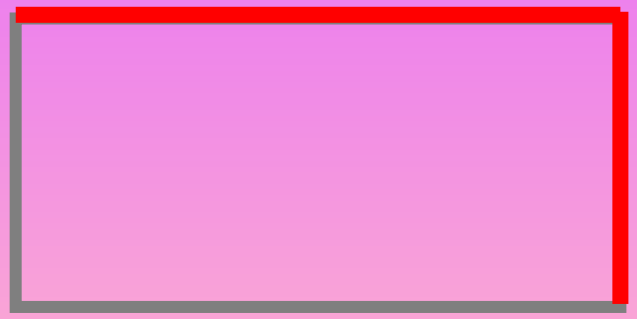

Р =5+3+5+3=16 (см)

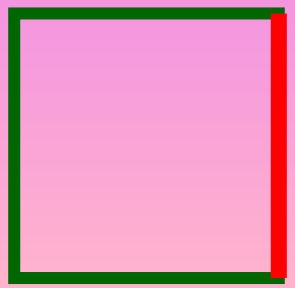

Р =2+2+2+2=8(см)

Р =4+4+4=12(см)

Самостоятельная работа

1. Огород имеет прямоугольную форму. Его длина 10 метров, а ширина 5 метров. Какова будет длина забора?

10+5+10+5=30 (м) – Р

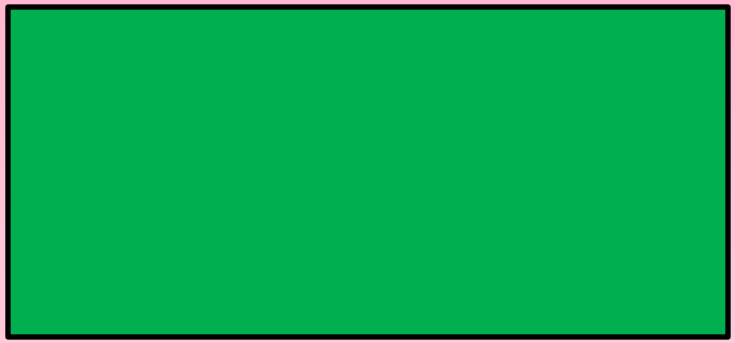

?

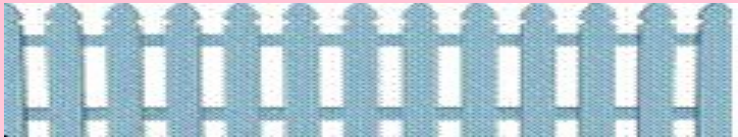