Математика 3 класс

Выполнила: учитель начальных классов Милютинской СОШ Юдина Е.Т.

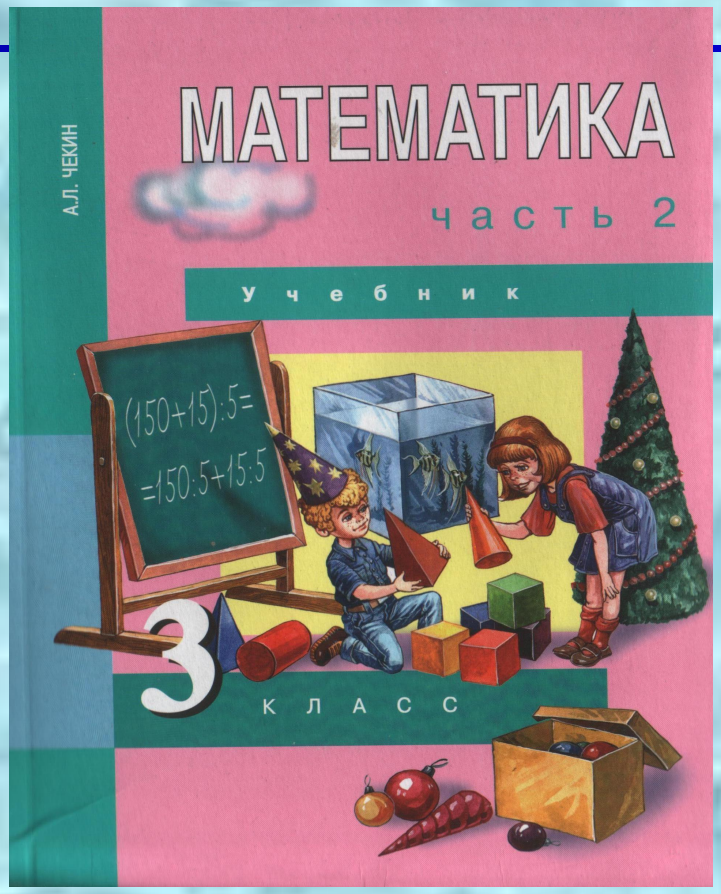

Ст. Милютинская

Какая площадь больше?

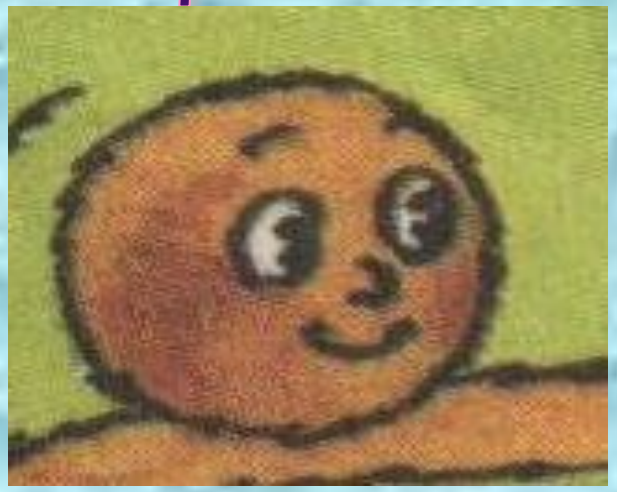

Лес чисел

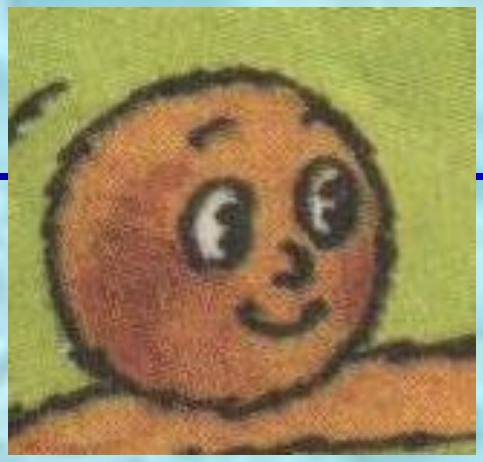

35

28

56

40

72

Выбираем тропинку

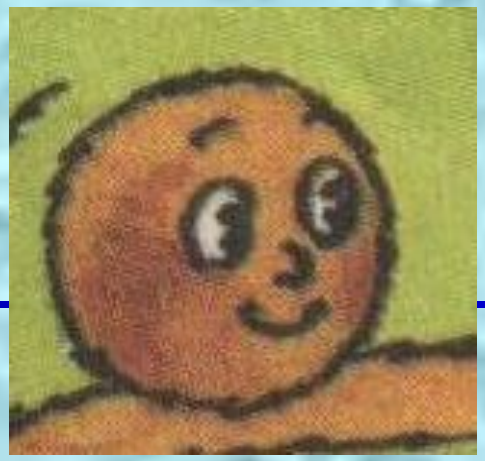

(36+24):6

(10+32):6

(24+18):6

(28+8):6

Верный путь

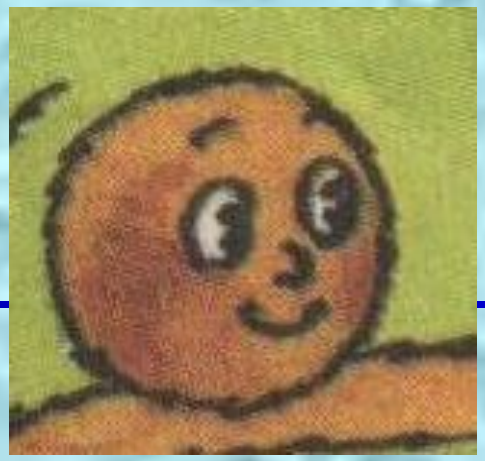

(10+32):6

(28+8):6

Обходим тропинку

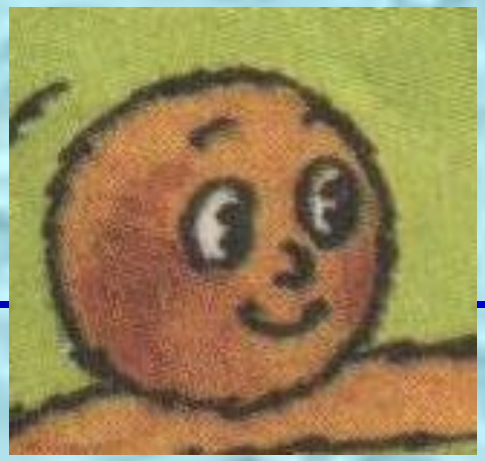

(36+24):6

(24+18):6

Спрячь зайца

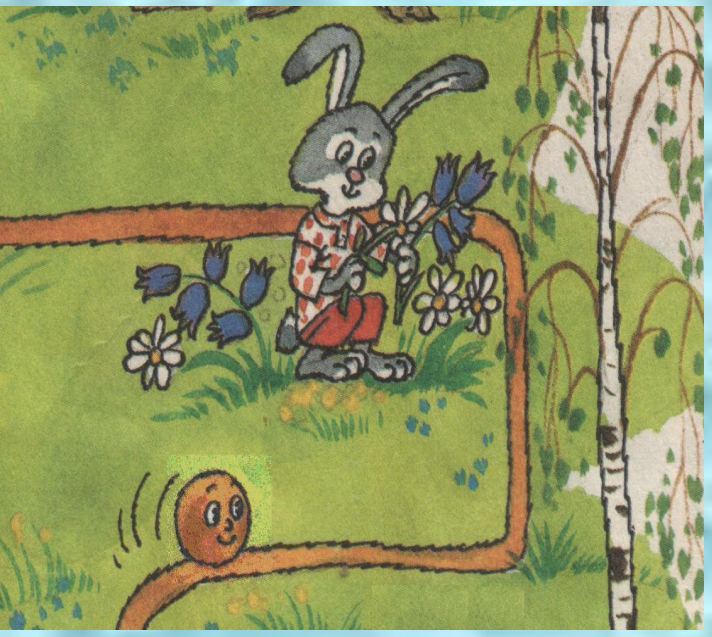

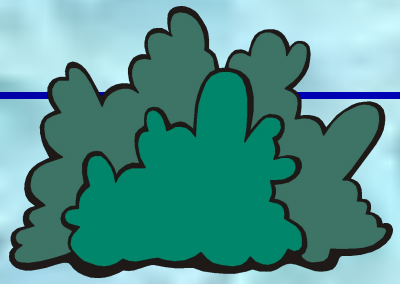

$x \cdot 5=20$

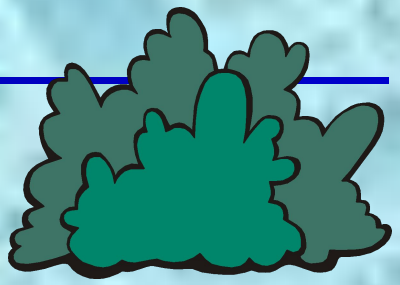

$x \cdot 3=15$

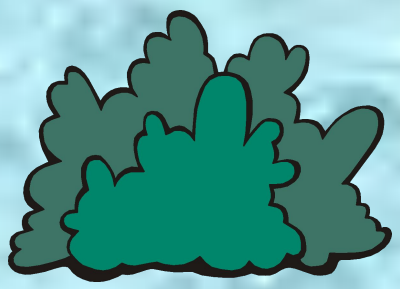

$30 : x=5$

Убираем завалы

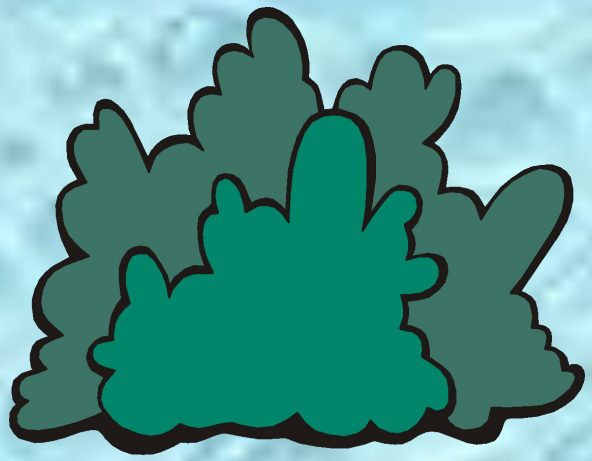

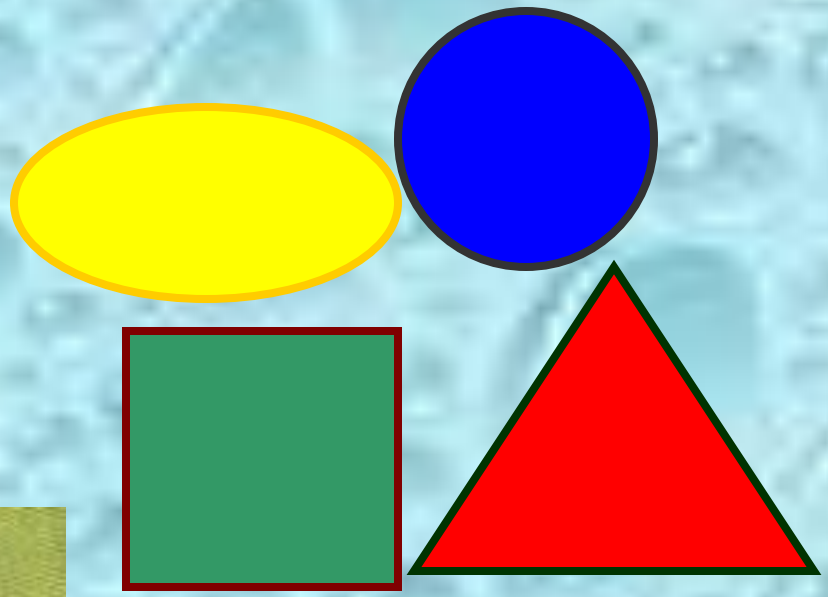

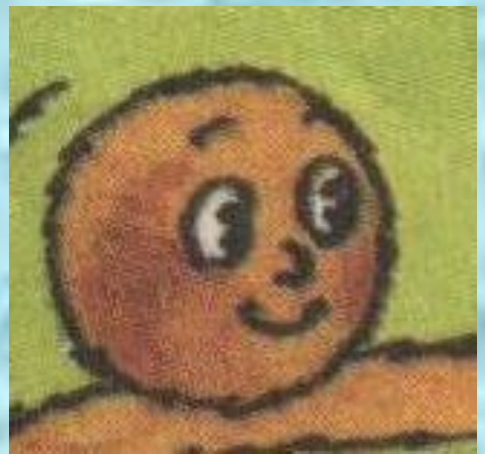

Физминутка

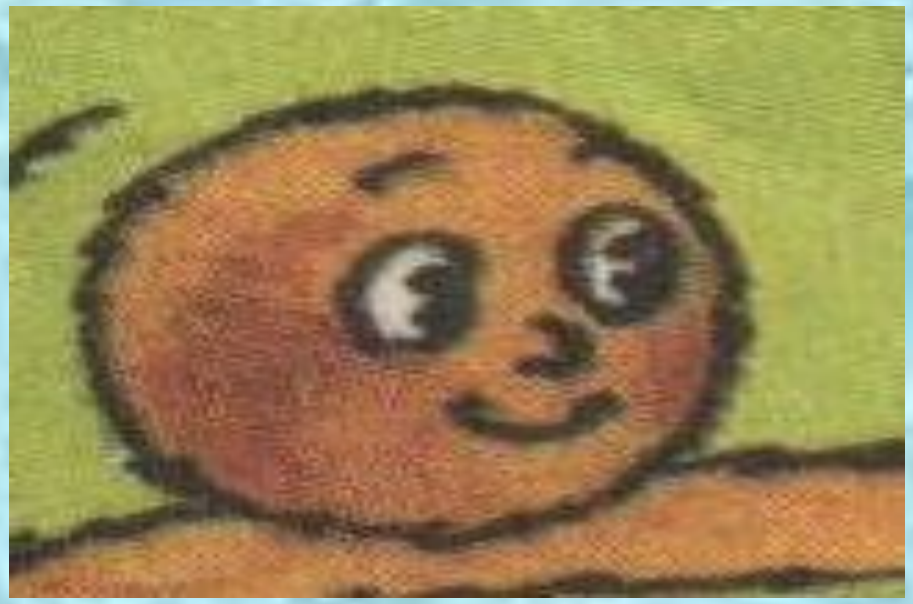

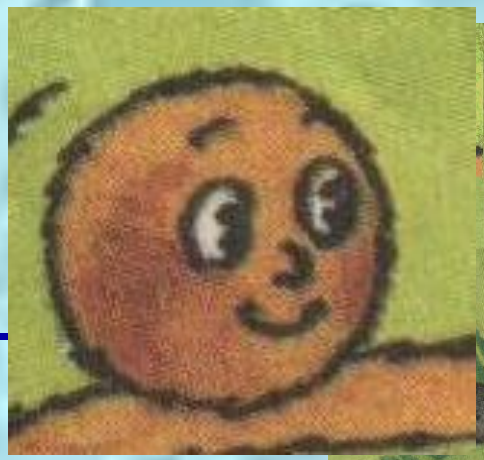

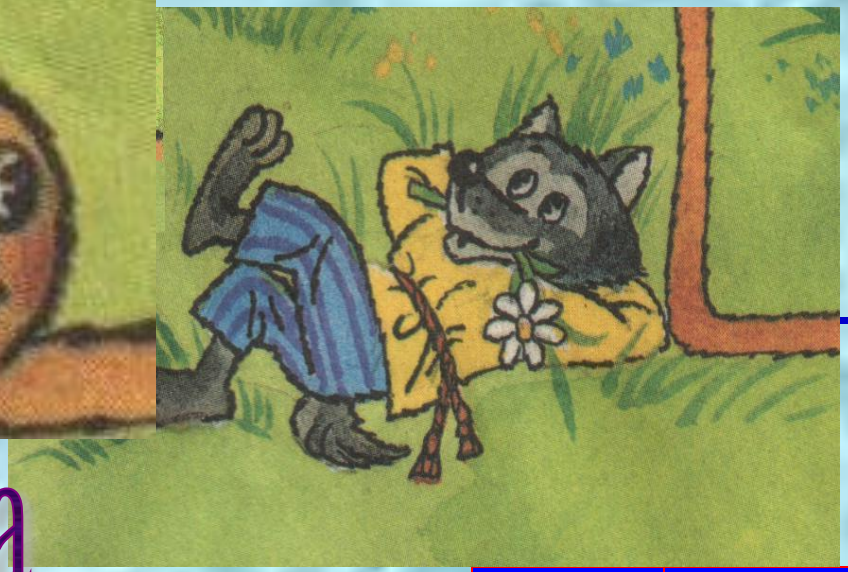

Спасаемся от волка

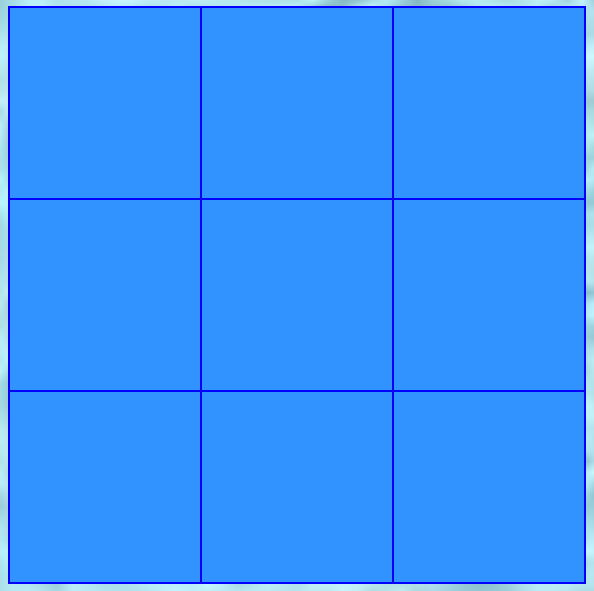

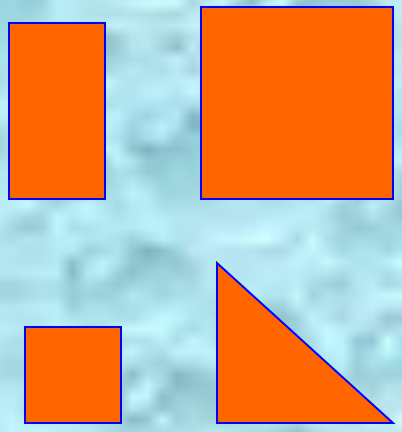

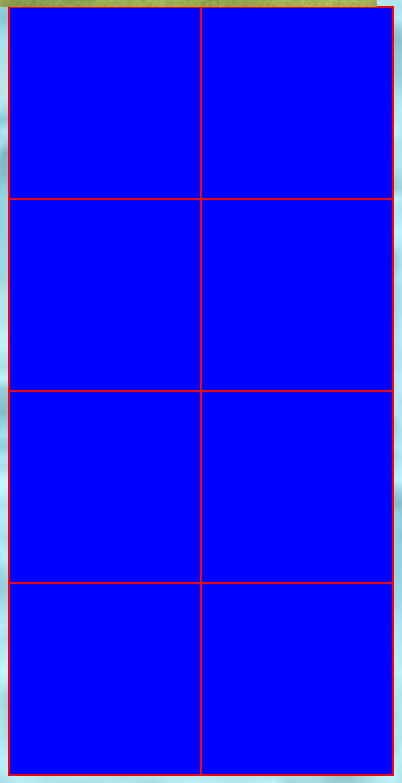

Походные записи

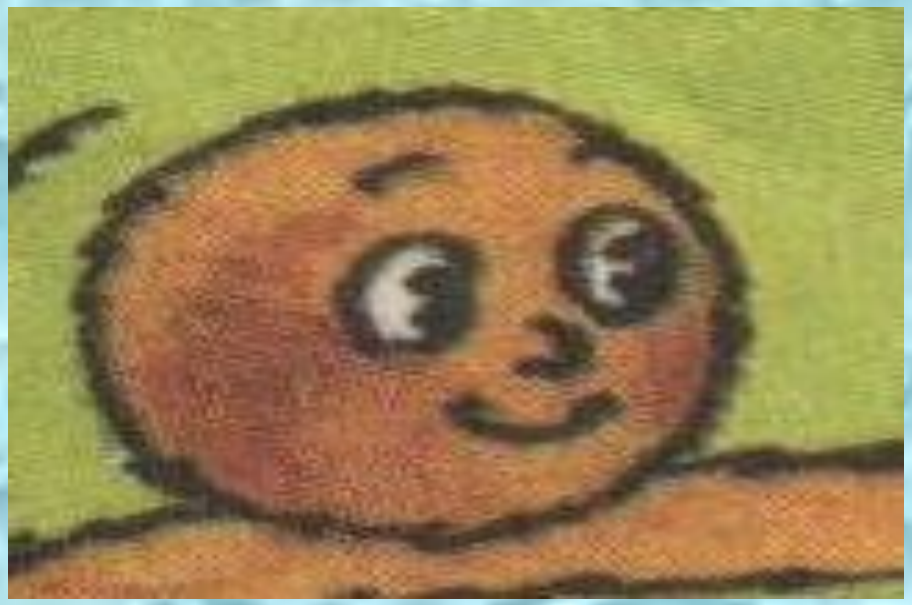

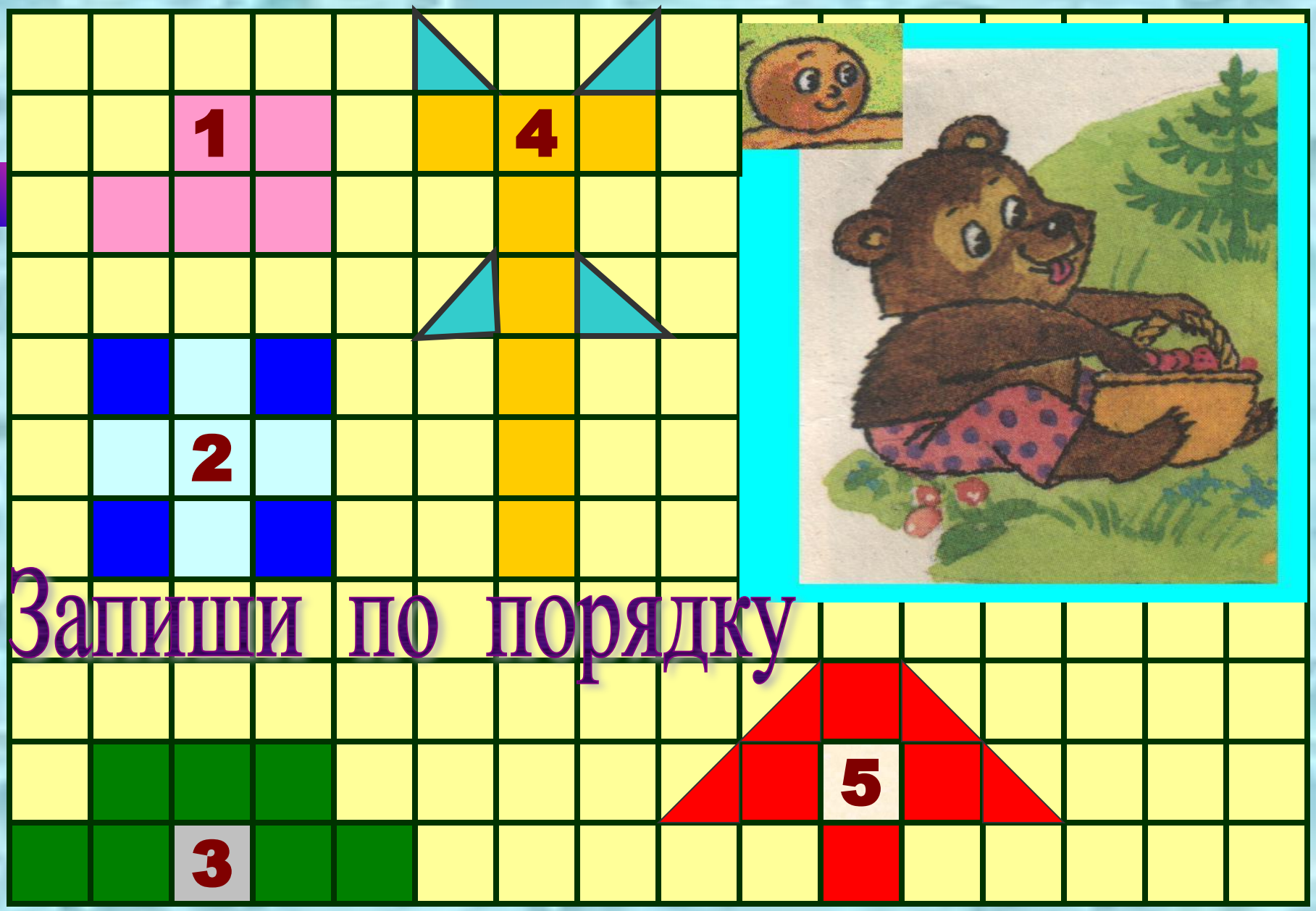

Запиши по порядку

Расскажи, чему научился.

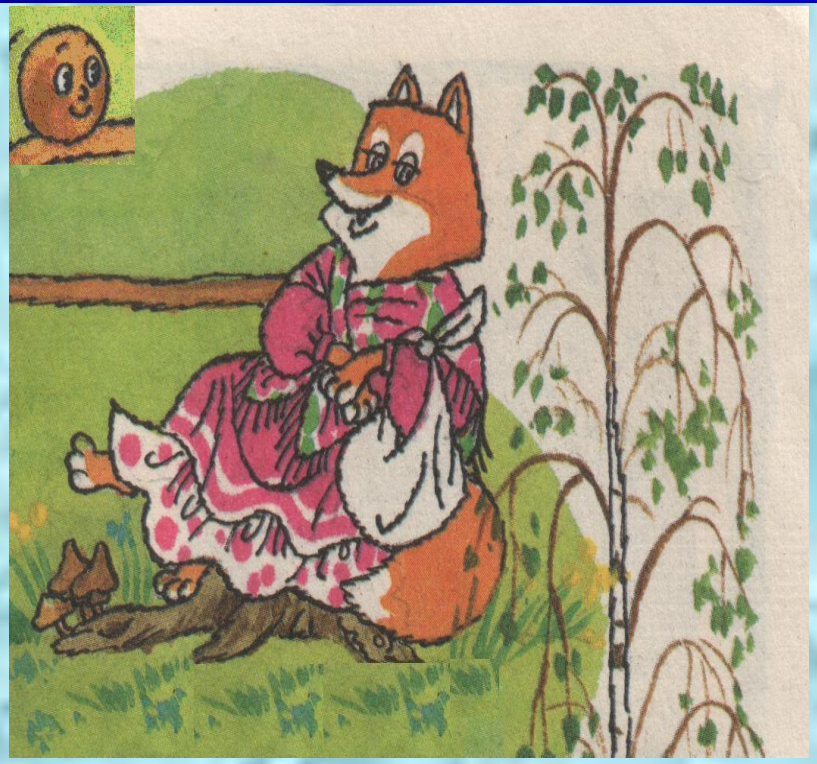

Домашнее задание т.2. стр.43 з.91.

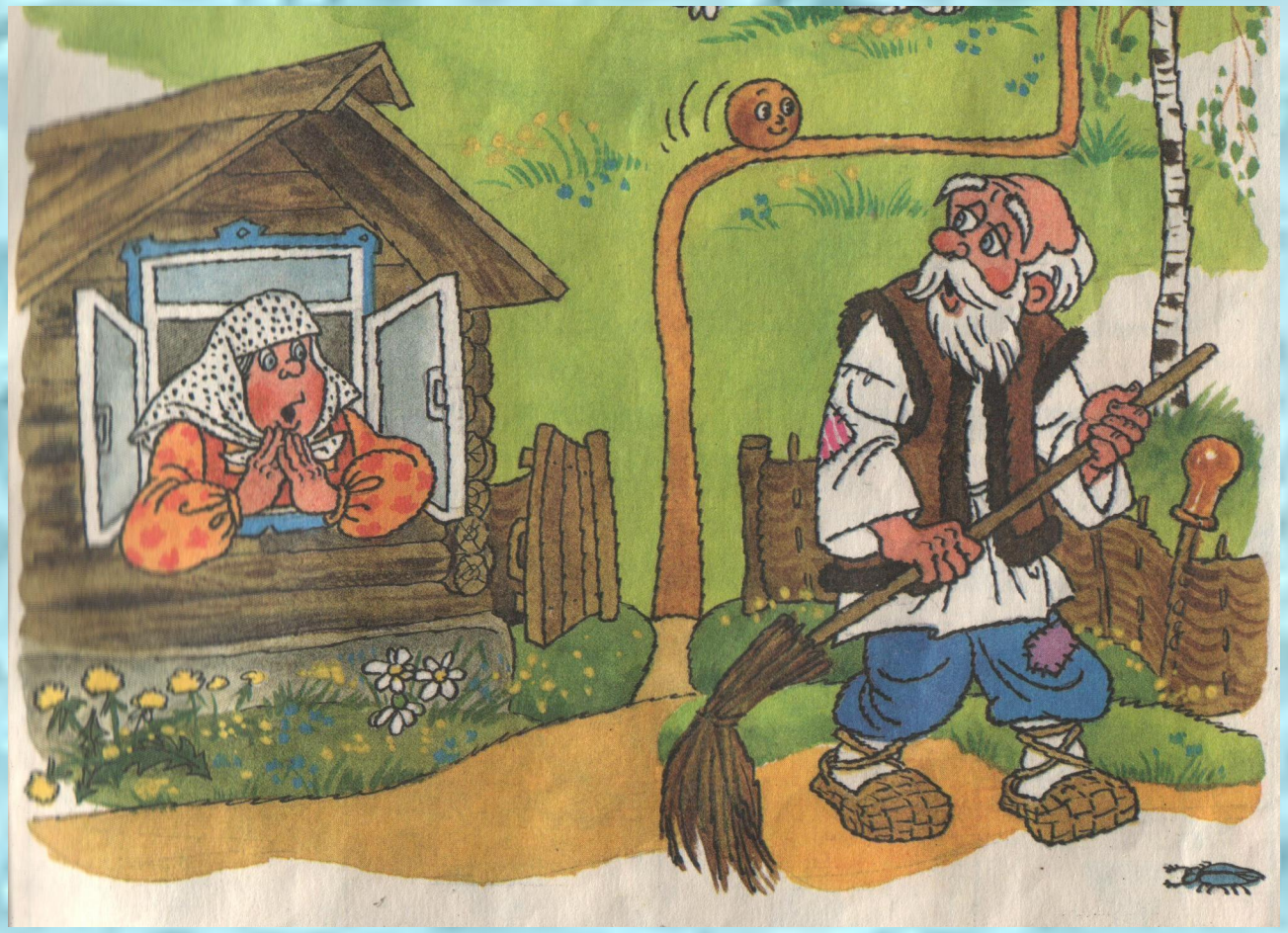

Молодцы!

Спасибо за помощь!

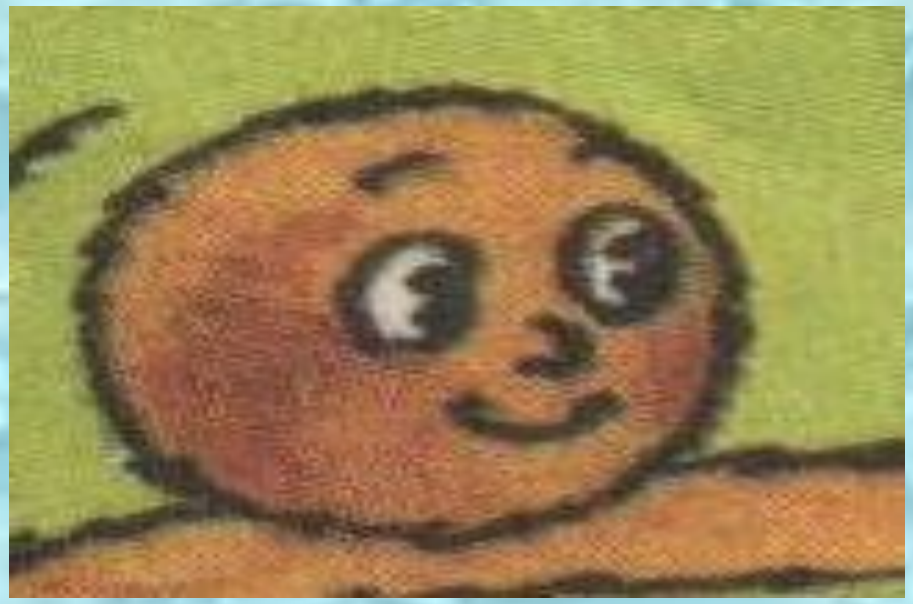