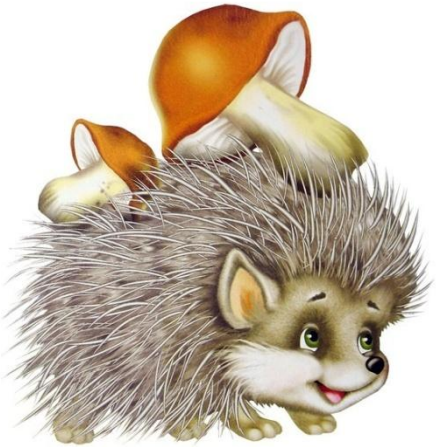

13 декабря.

⑥

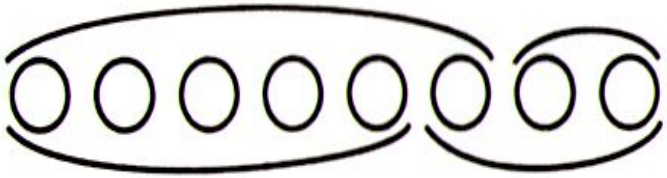

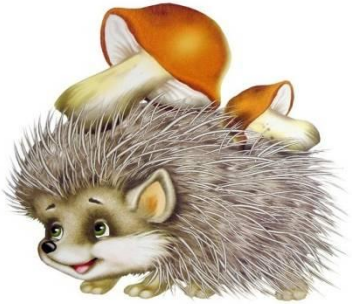

Дополни математические записи к схеме.

8 = 6 + □

8 = 2 + □

8 = □ + □

8 = □ + □

⑦

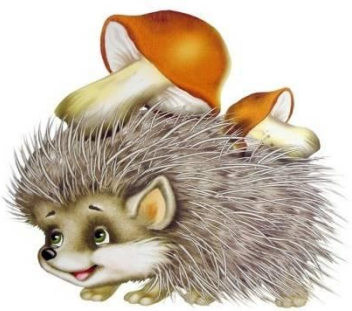

Восстанови математические записи.

8 = □ + 1

8 = □ + 2

8 = □ + 3

8 = 7 + □

8 = 6 + □

8 = 5 + □

⑧

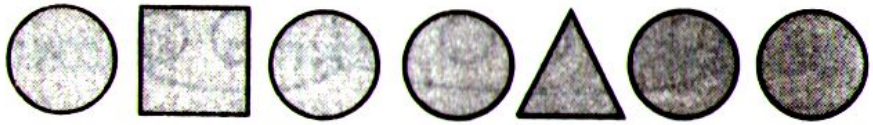

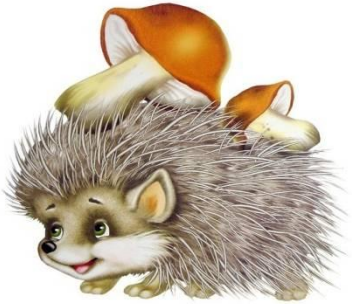

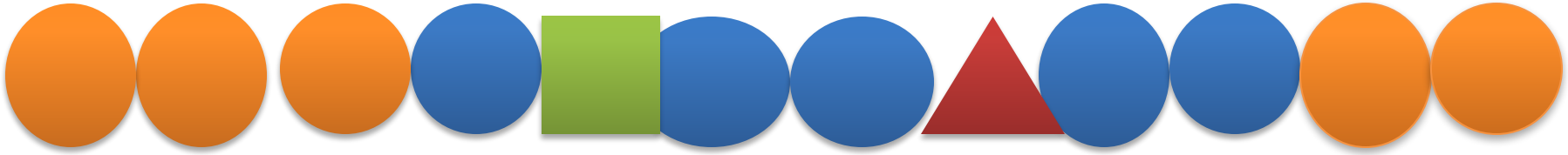

Дорисуй столько кругов, чтобы квадрат был восьмым по счёту справа, а треугольник — восьмым по счёту слева.

⑨

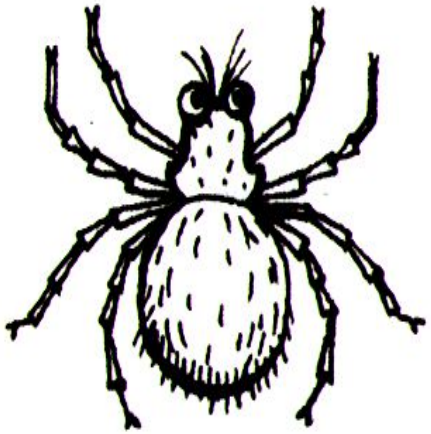

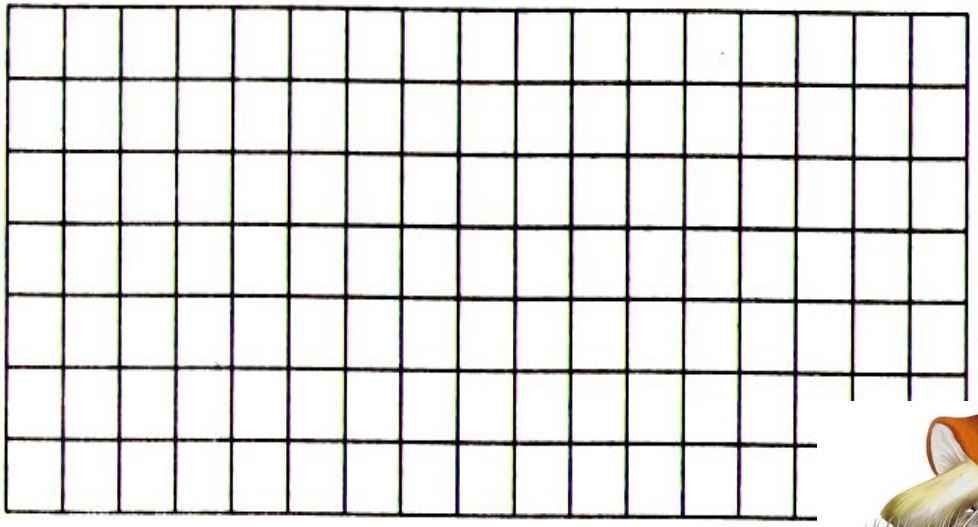

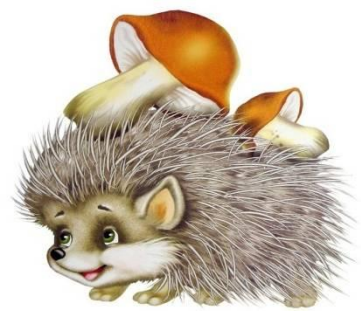

Запиши, сколько ног у паука. □

Дополни запись к рисунку. 8 — это 5 и ещё □.

Составь с помощью рисунка суммы и запиши эти суммы.

	4	+	4	=	8				3	+	5	=	8				
	5	+	3	=	8				6	+	2	=	8				
	2	+	6	=	8				0	+	8	=	8				

⑩

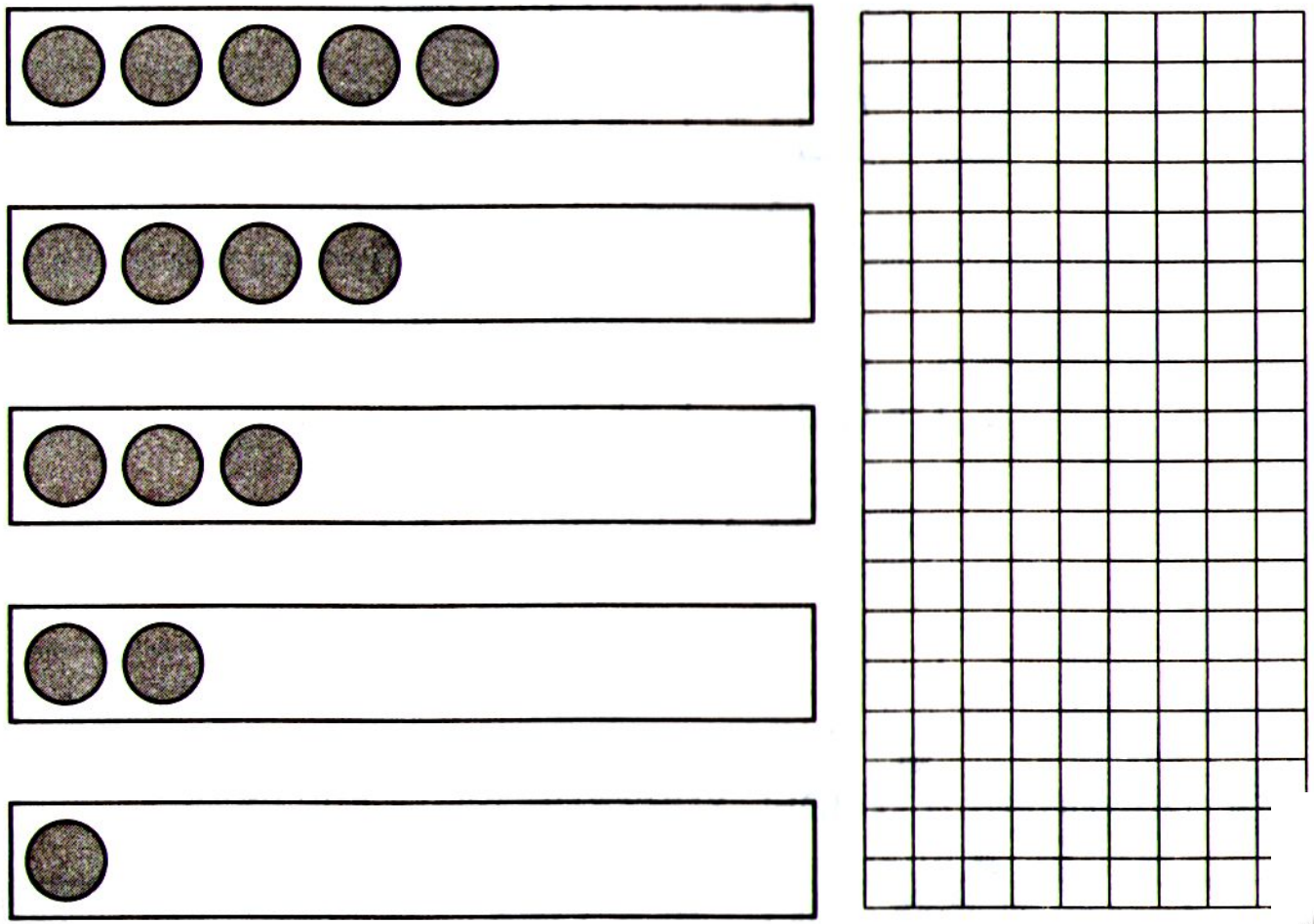

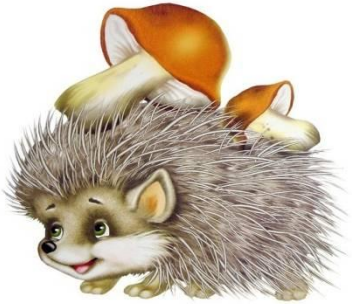

На каждой полоске **дорисуй** столько кругов, сколько нужно, чтобы **их** стало 8. Запиши суммы и их значения.

⑪ Дополни математические записи к схеме.

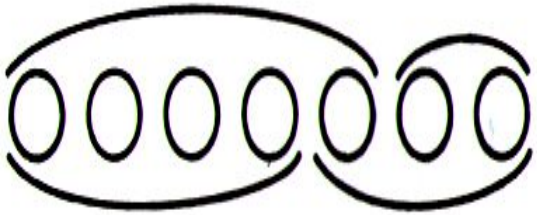

7 = □ + □ 7 = □ + □

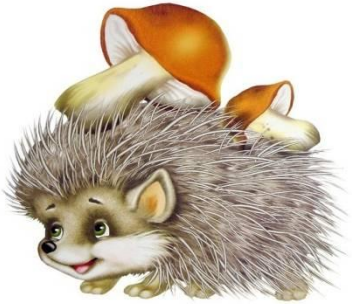

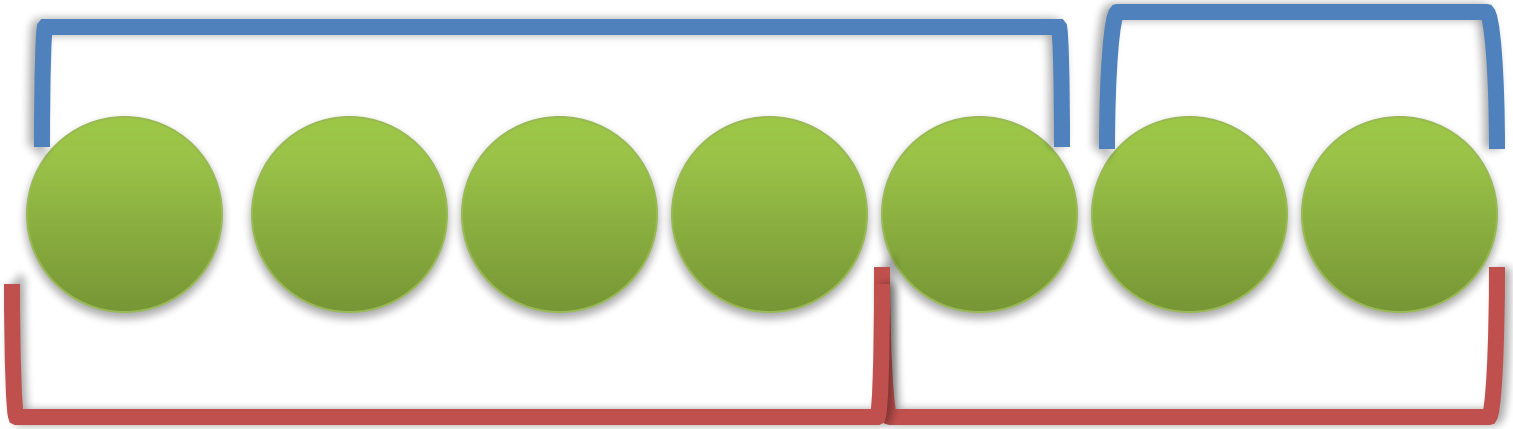

$$7 = \boxed{4} + \boxed{3}$$

$$7 = \boxed{5} + \boxed{2}$$

⑫ К каждой из схем составь и запиши по две суммы. Расставь знаки >, < или = между суммами.

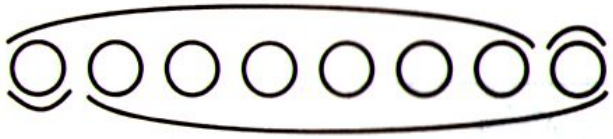

□ + □ □ □ + □

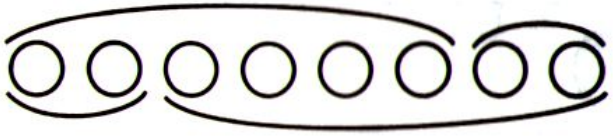

□ + □ □ □ + □

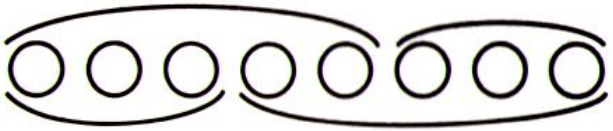

□ + □ □ □ + □

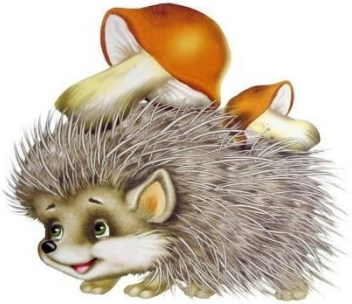

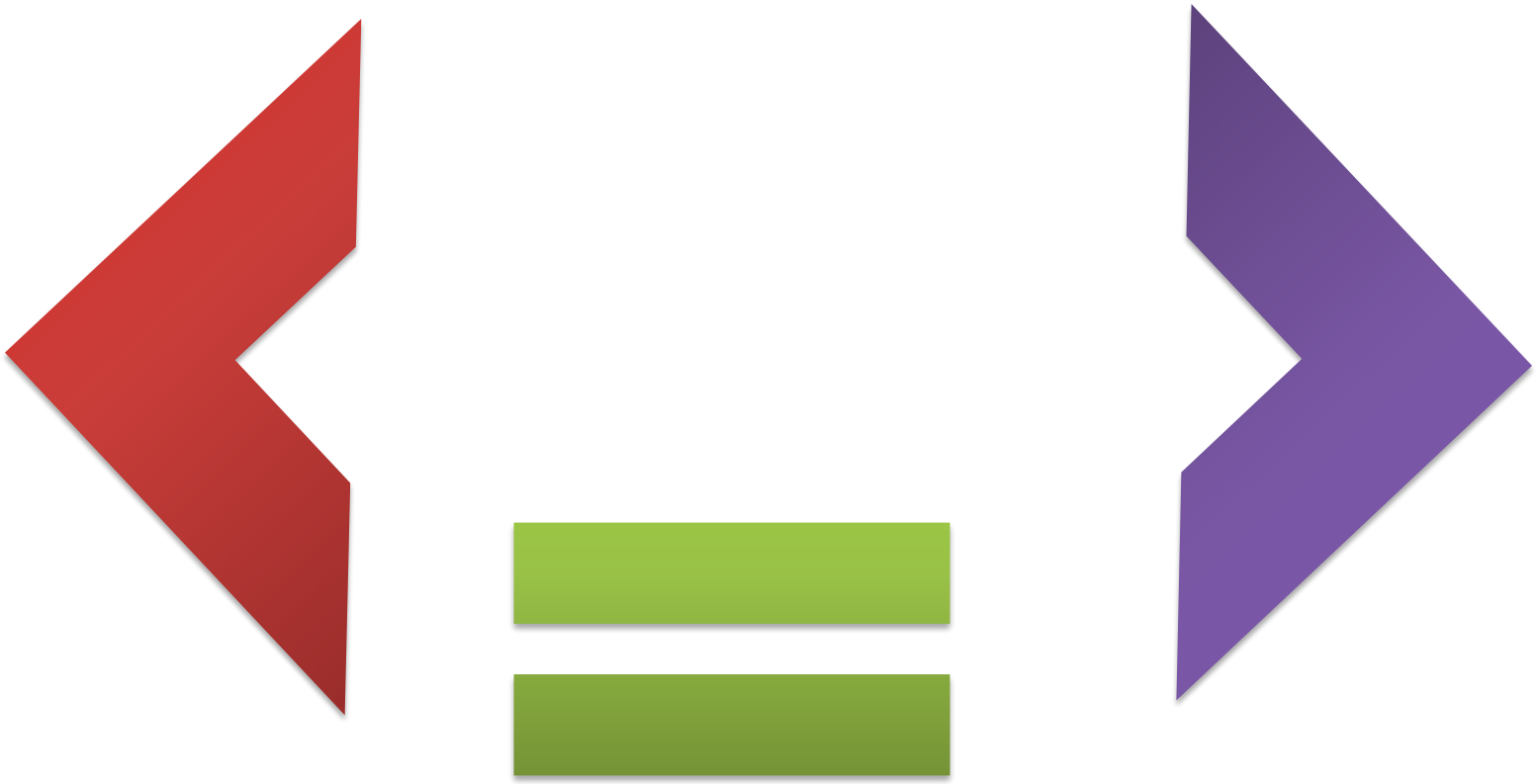

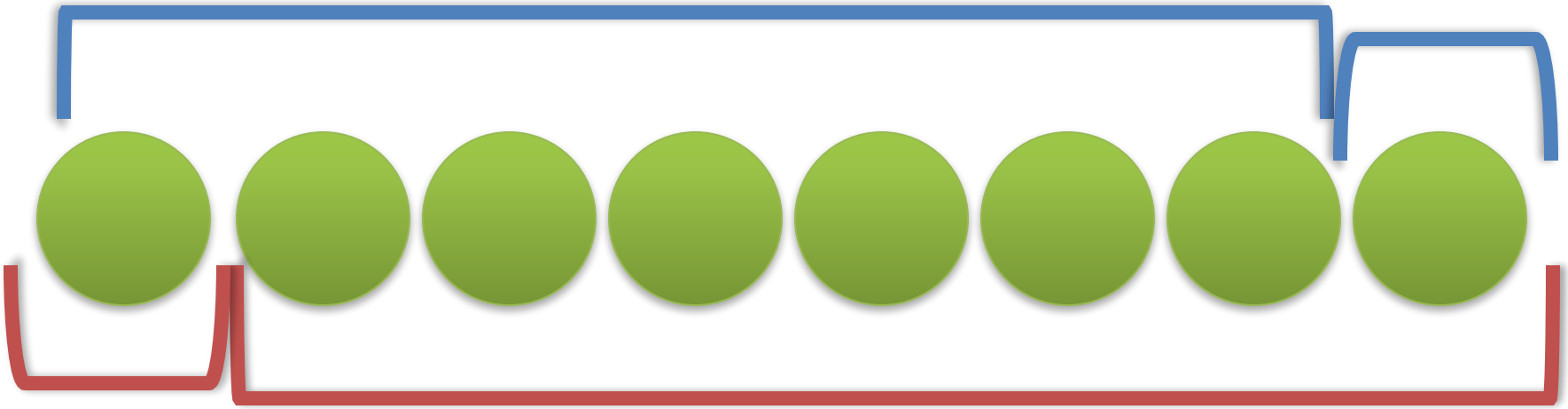

$$\boxed{1} + \boxed{7} = \boxed{7} + \boxed{1}$$

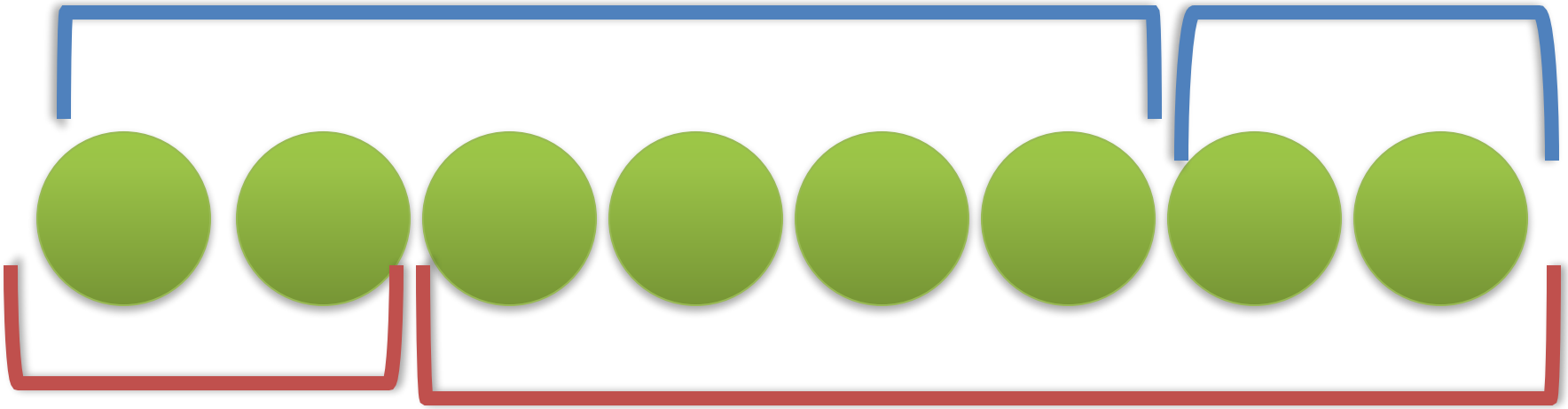

$$\boxed{2} + \boxed{6} = \boxed{6} + \boxed{2}$$

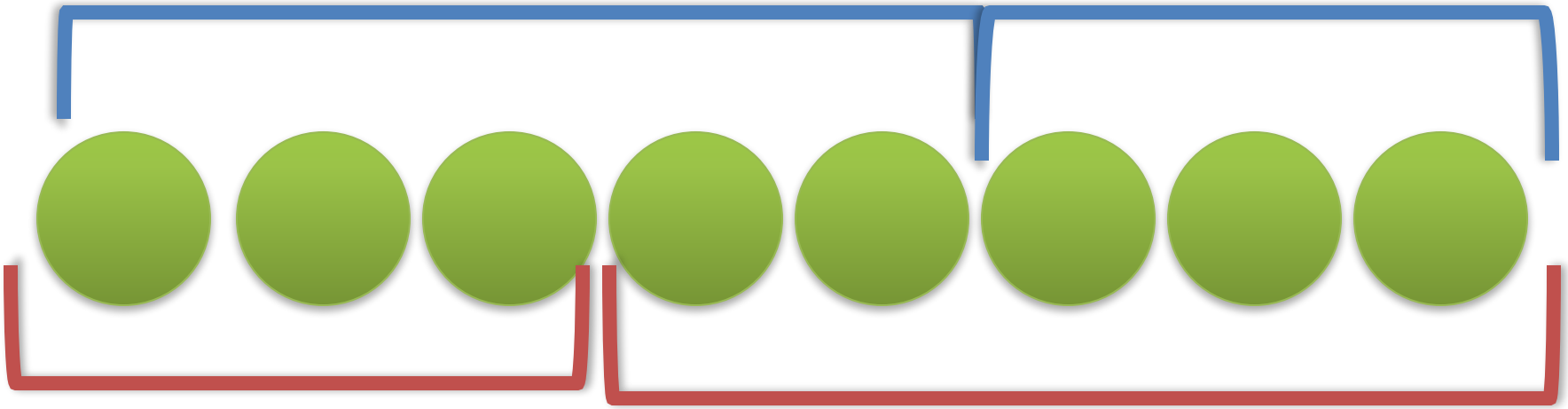

$$\boxed{3} + \boxed{5} = \boxed{5} + \boxed{3}$$

①

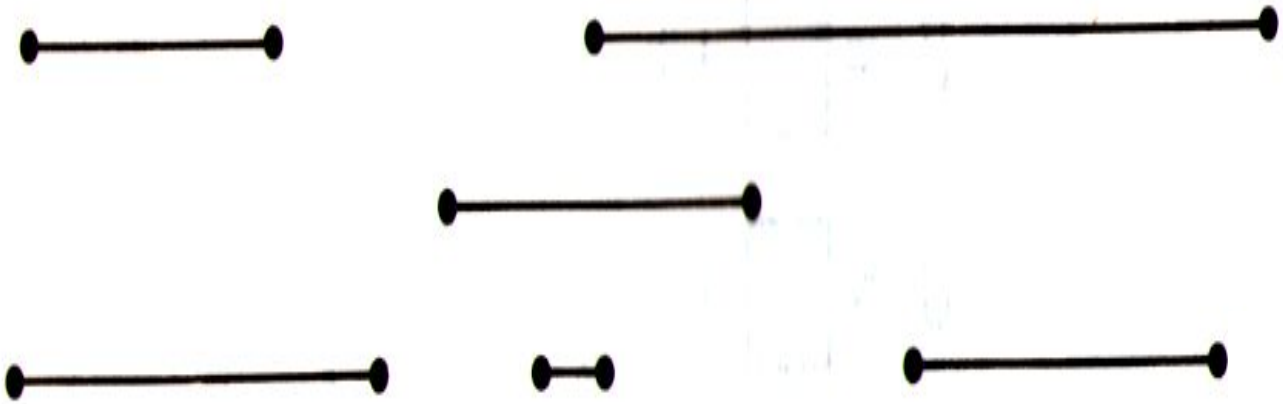

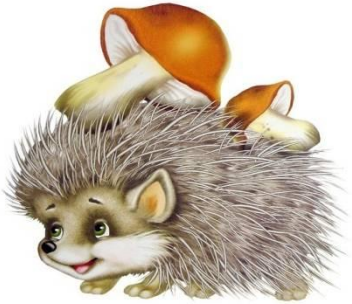

Отметь красным цветом самый длинный отрезок, а зелёным — самый короткий.

①

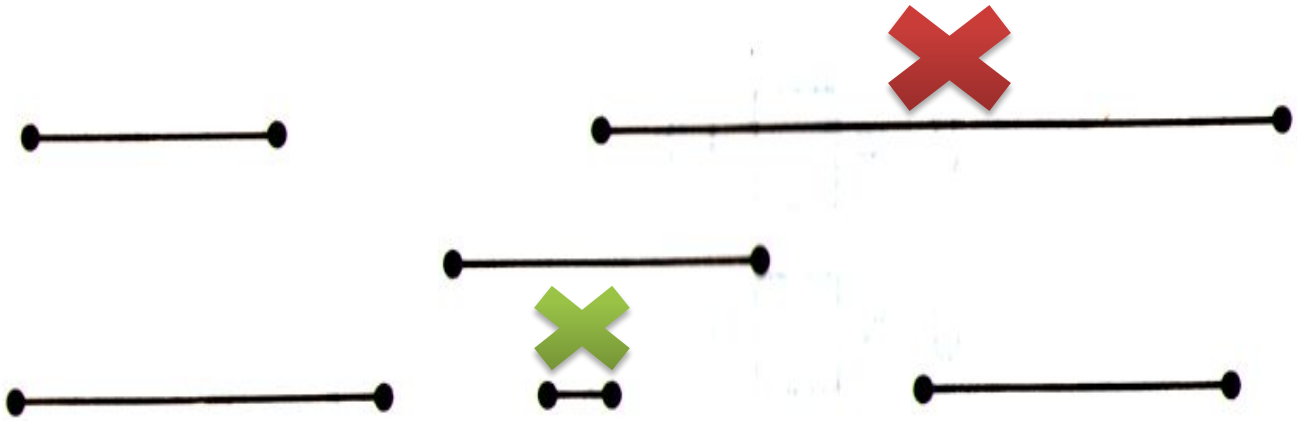

Отметь красным цветом самый длинный отрезок, а зелёным — самый короткий.

②

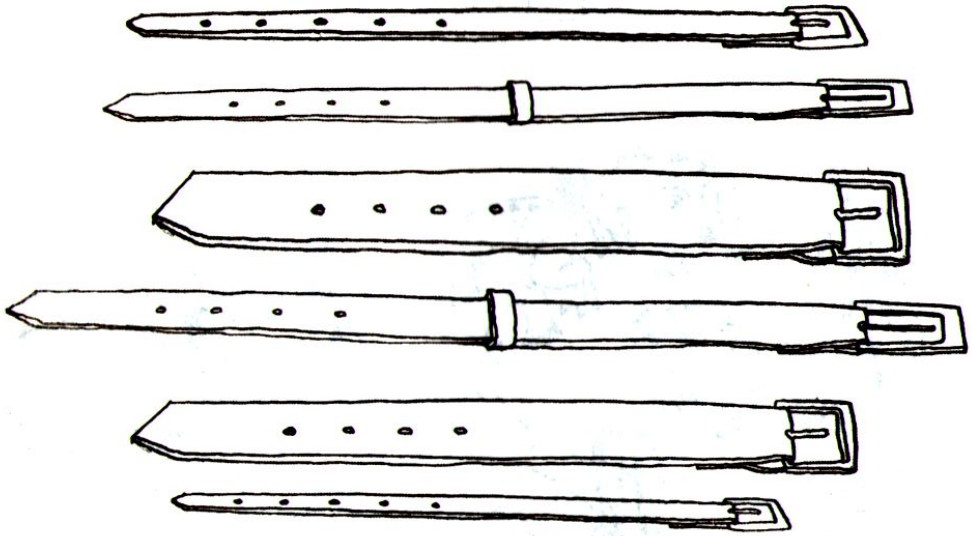

Раскрась ремни так, чтобы коричневый ремень был длиннее синего, но короче красного.

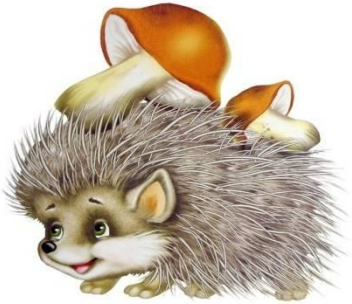

Раскрась пряжки на ремнях так, чтобы жёлтая пряжка была у самого широкого ремня, а чёрная — у самого узкого.

②

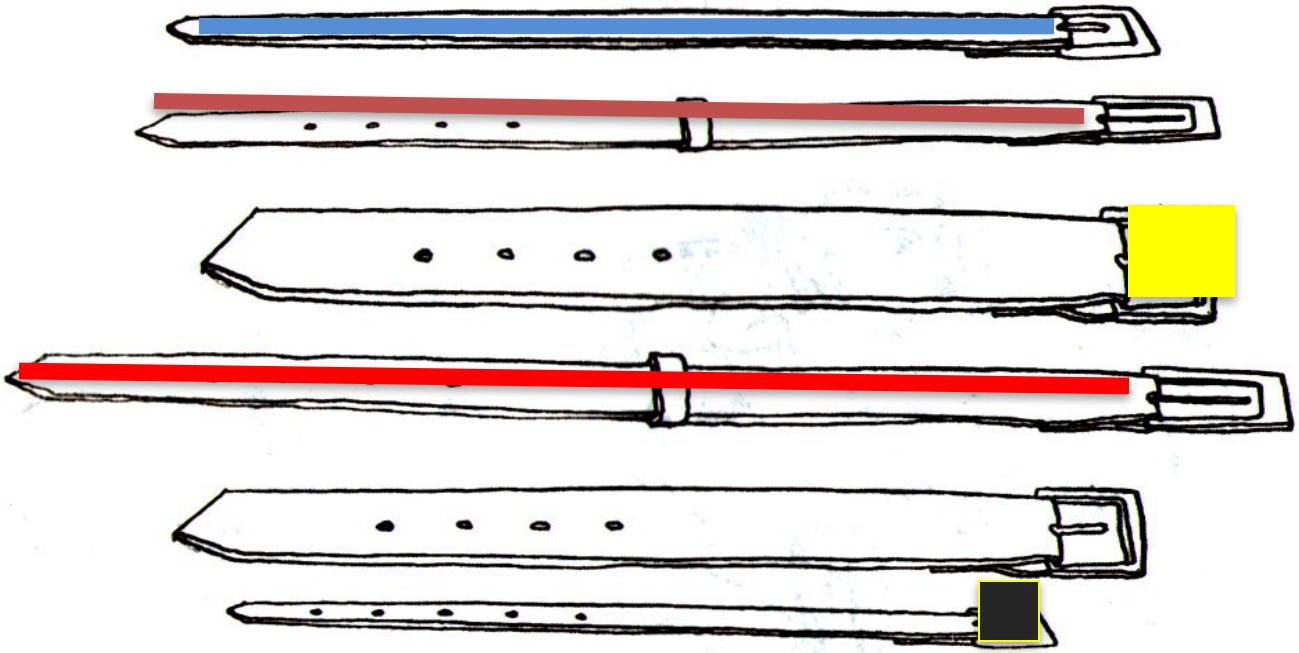

Раскрась ремни так, чтобы коричневый ремень был длиннее синего, но короче красного.

Раскрась пряжки на ремнях так, чтобы жёлтая пряжка была у самого широкого ремня, а чёрная — у самого узкого.

Спасибо

GIFR.RU

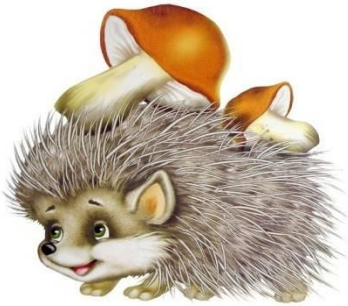