Построение циркулем и линейкой

7 класс

Цели урока:

1) дать представление о задачах на построение;
2) рассмотреть наиболее простые задачи на построение и научить решать их.

Задачи на построение – это такие задачи, при решении которых нужно построить геометрическую фигуру, удовлетворяющую условиям задачи, с помощью циркуля и линейки без делений.

Что можно сделать с помощью циркуля и линейки?

- ***Линейка*** позволяет провести:
  -произвольную прямую;
  - прямую, проходящую через две данные точки.
- С помощью ***циркуля*** можно провести:
  - окружность произвольного радиуса;
  - окружность с центром в данной точке и радиусом, равным данному отрезку.

Схема решения задач на построение:

1) Анализ (рисунок искомой фигуры, устанавливающий связи между данными задачи и искомыми элементами, и план построения).
2) Построение по намеченному плану.
3) Доказательство, что данная фигура удовлетворяет условиям задачи.
4) Исследование (при любых ли данных задача имеет решение, и если имеет, то сколько).

Построение отрезка, равного данному (п. 22, стр. 45)

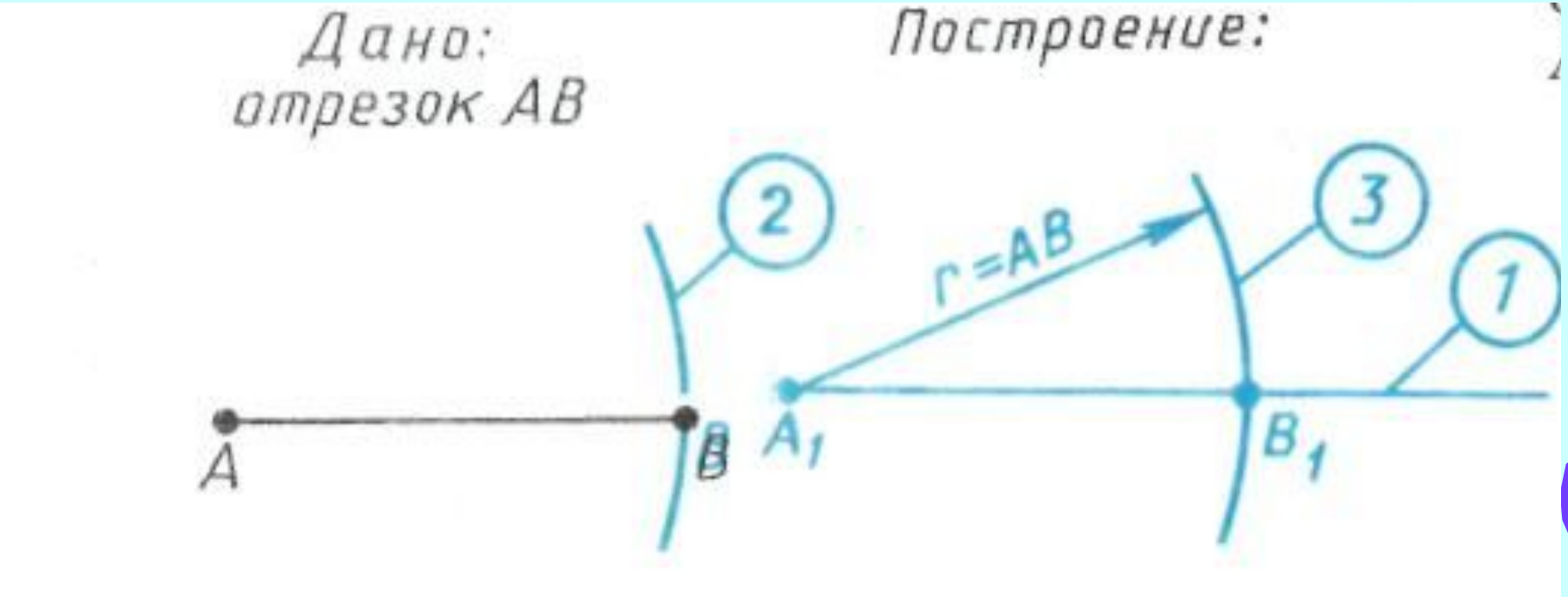

Построение угла, равного данному (п. 23, стр. 45).

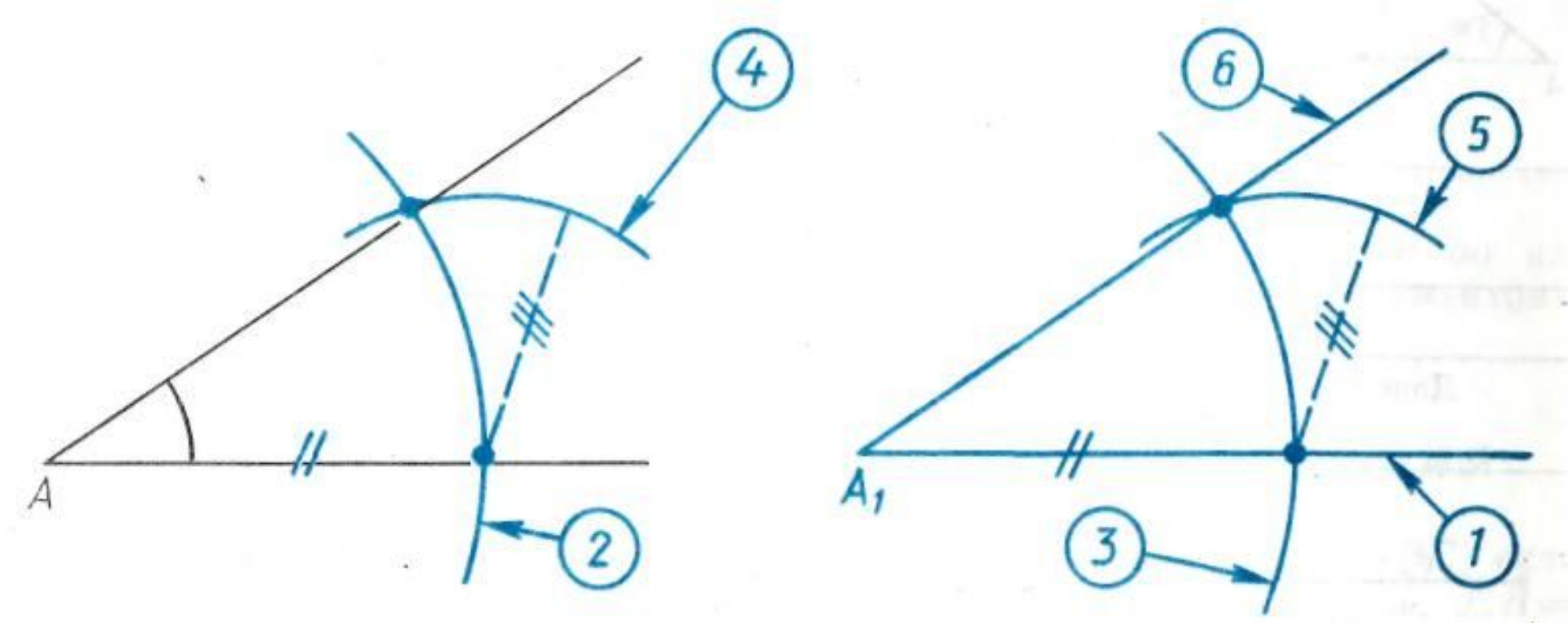

Построение биссектрисы угла (п. 23, стр. 46)

Дано	Требуется построить	Построение		
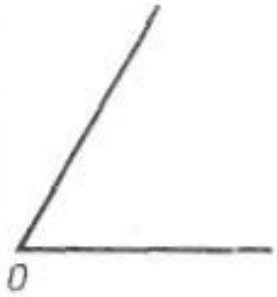	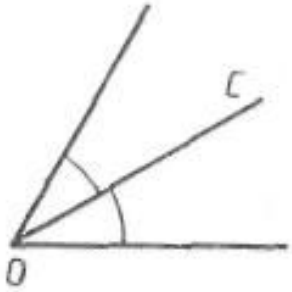	1 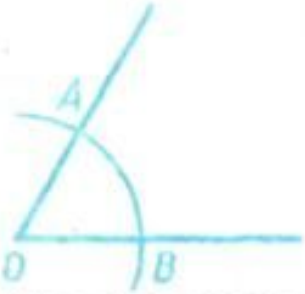	2 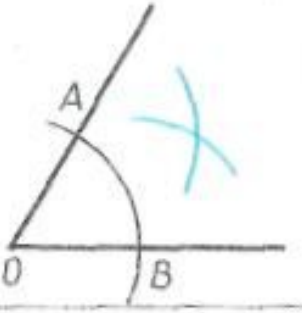	3 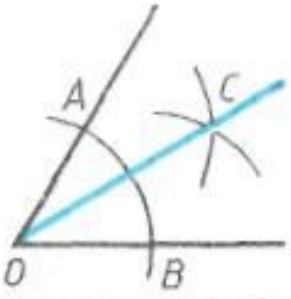

Построение перпендикуляра к прямой из точки, лежащей на этой прямой (п. 23, стр. 47)

Дано	Требуется построить	Построение		
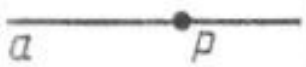	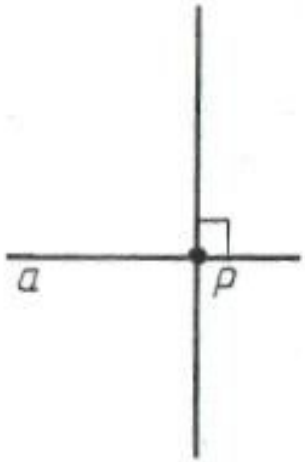	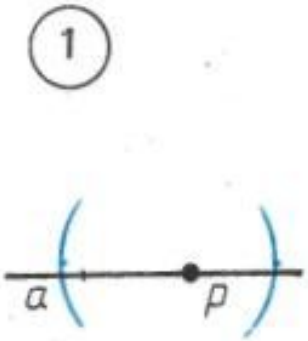	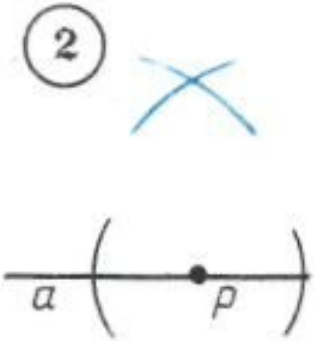	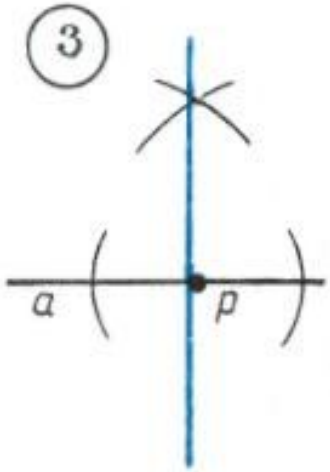

Построение серединного перпендикуляра отрезка и нахождение середины отрезка (п. 23, стр. 48)

Дано	Требуется построить	Построение		
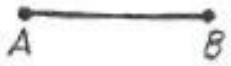	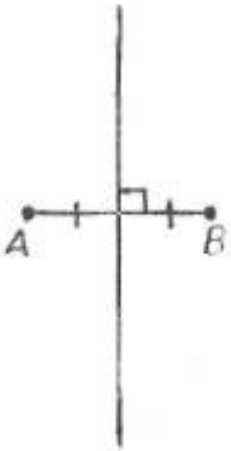	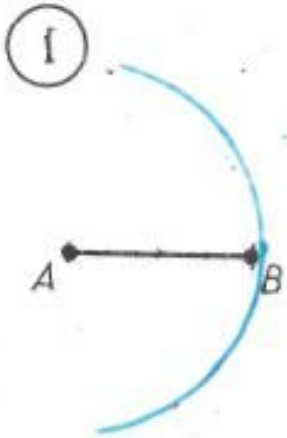	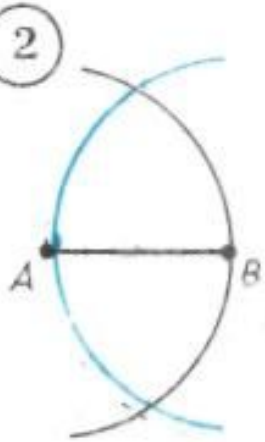	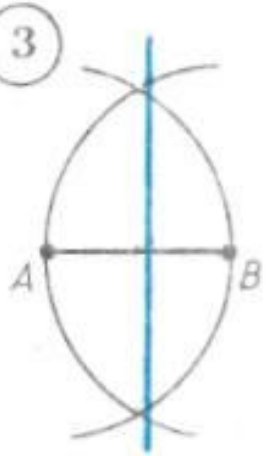

Построение перпендикуляра к прямой из точки, не лежащей на этой прямой
(задача № 153, стр. 49)

Дано	Требуется построить	Построение		
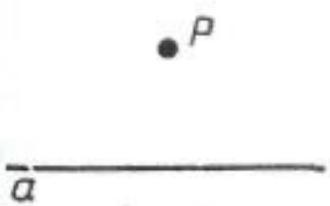	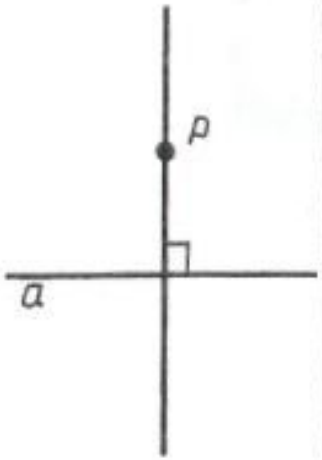	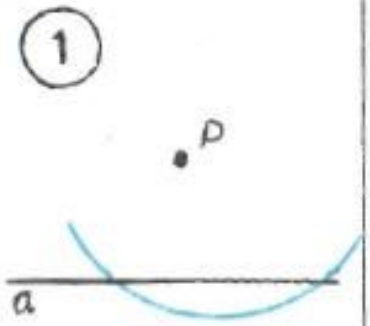	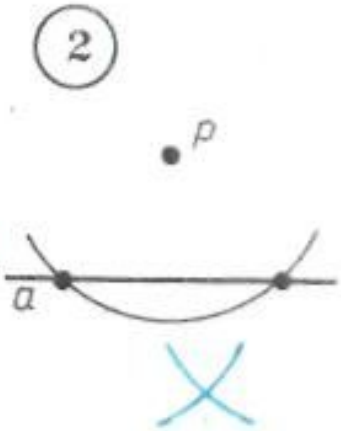	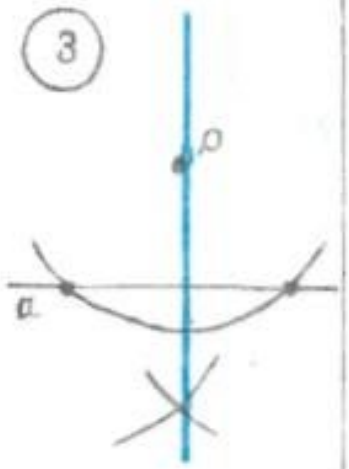

Домашнее задание

1. П. 22, 23; вопросы 17-21 (стр. 50);
2. Решить задачу № 148.

Желаю успеха!

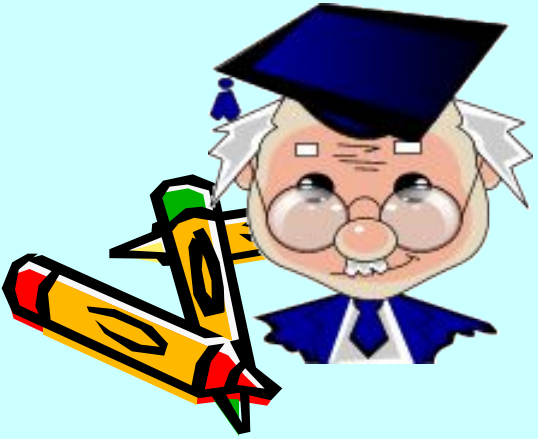