УРОК МАТЕМАТИКИ

УМК «ШКОЛА РОССИИ»

" УГОЛ. ВИДЫ УГЛОВ "

Составитель: Демидова Алла Викторовна

Учитель начальных классов

йте загадку

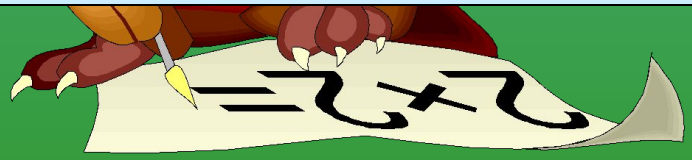

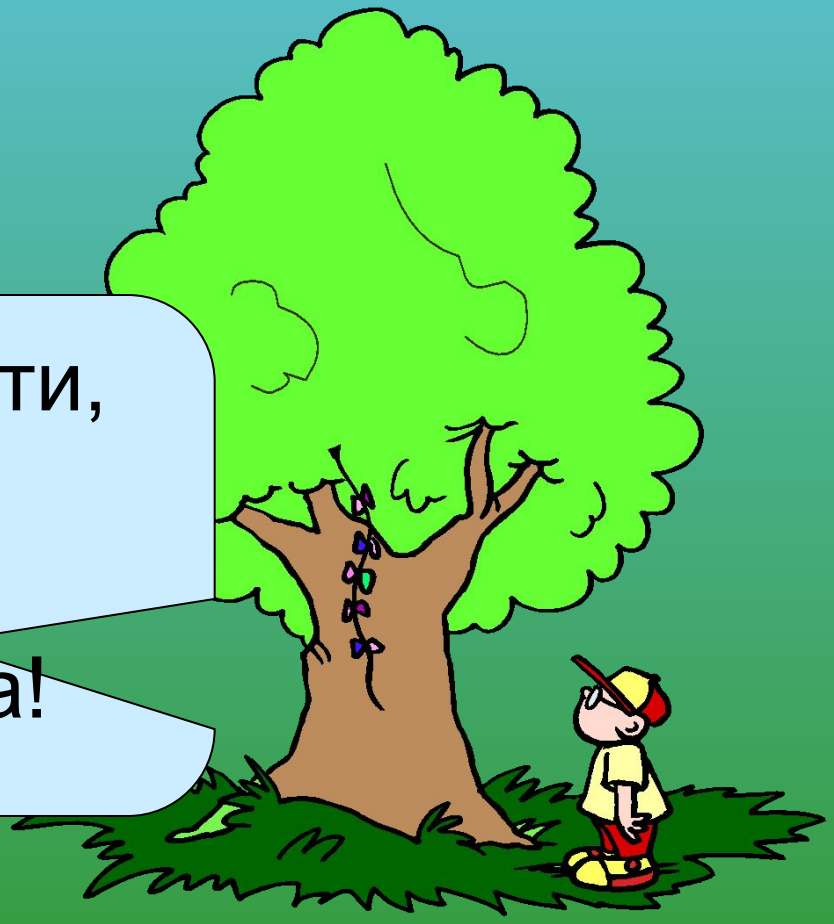

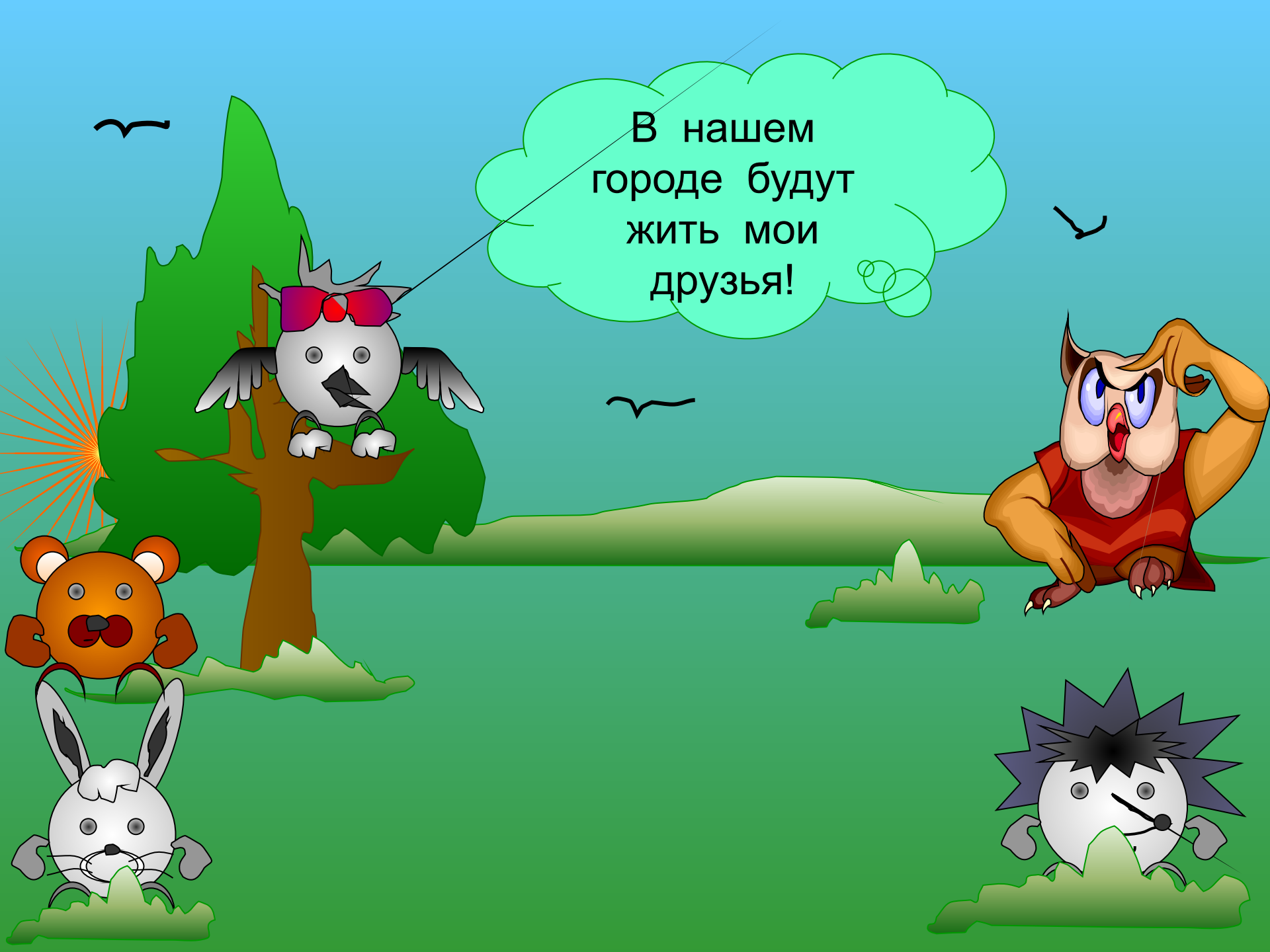

Что ж пора в путь!

замечательный город
– Геометринск!

И в лесу, заметьте, дети,
Есть ночные сторожа.
Сторожей боятся этих
Мыши, прячутся, дрожа!

В нашем городе будут жить мои друзья!

А помогать нам будут волшебные горошины

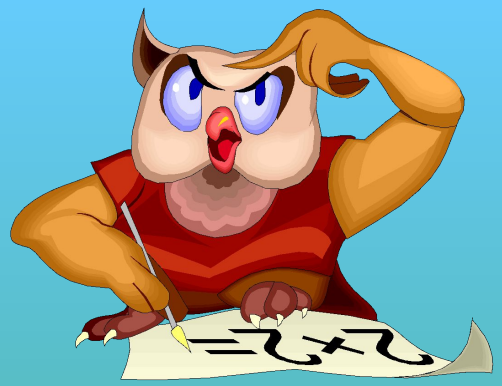

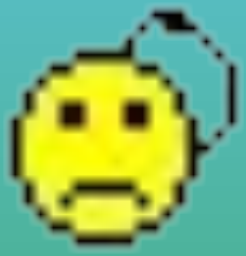

Подумай!

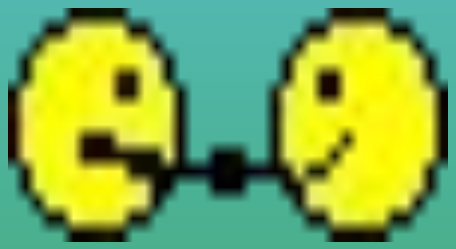

Работаем вместе

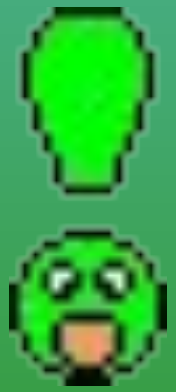

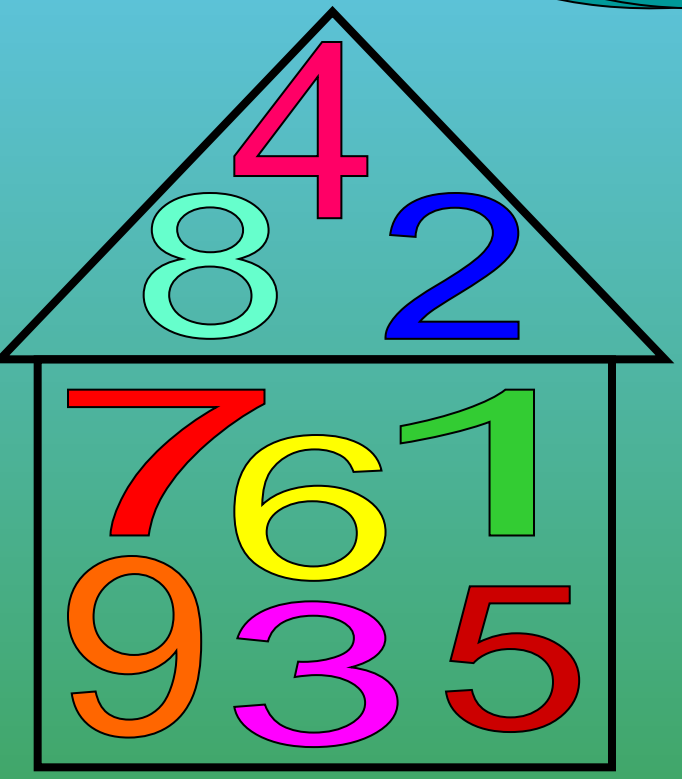

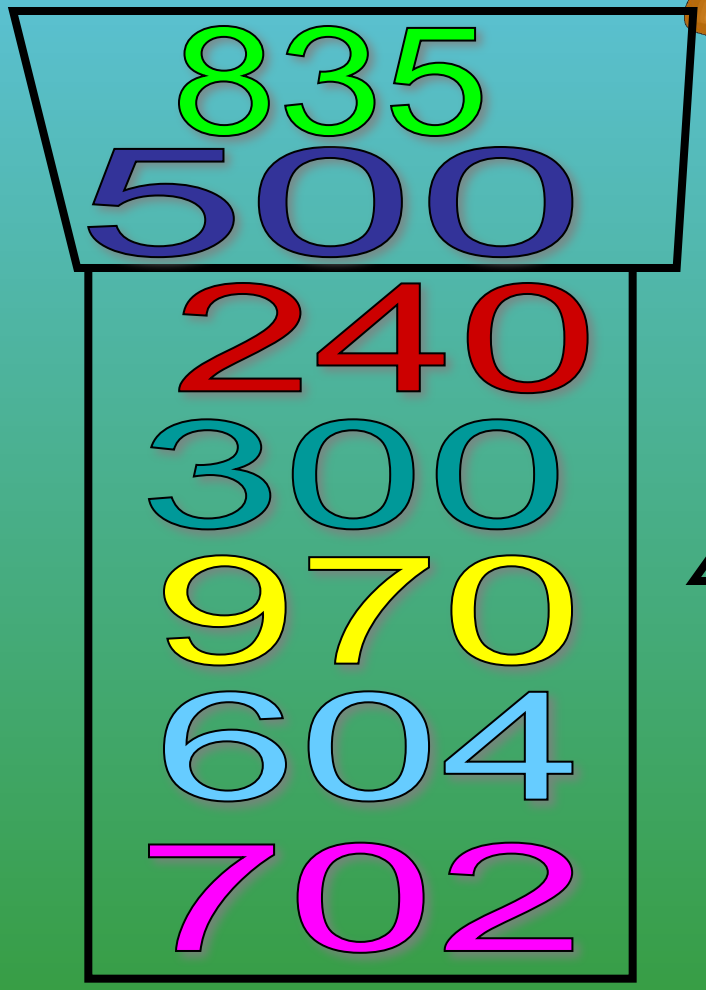

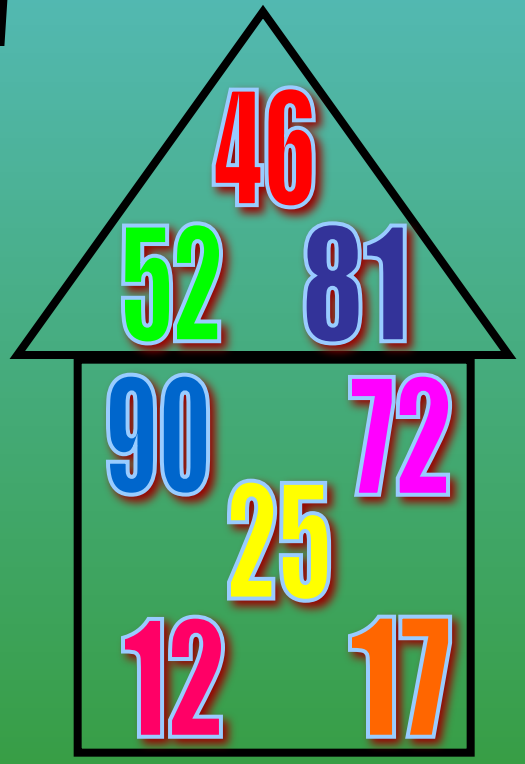

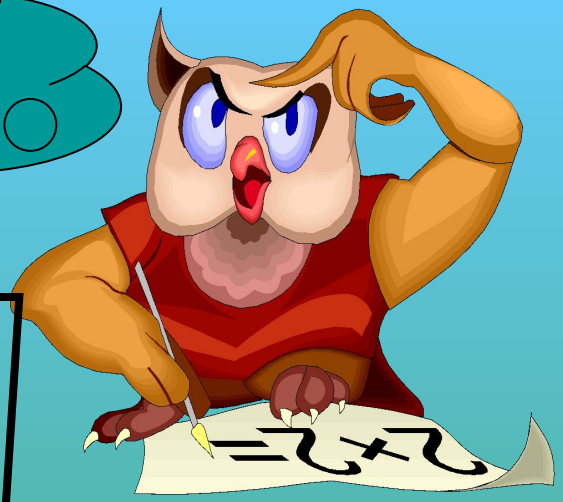

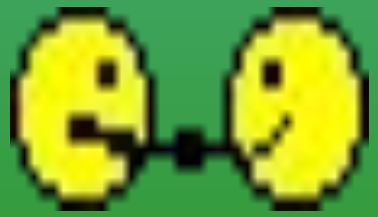

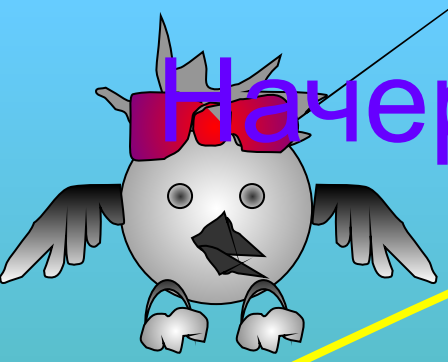

Внимание!

На какие группы можно разделить все эти числа?

Начерти в тетради!

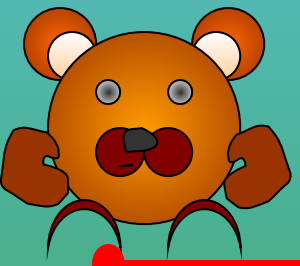

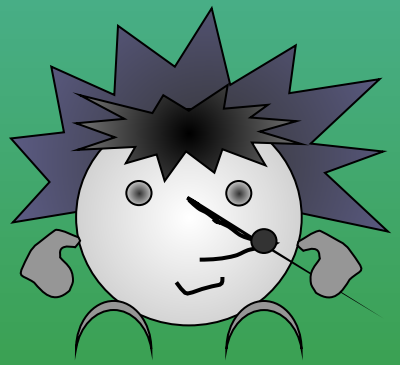

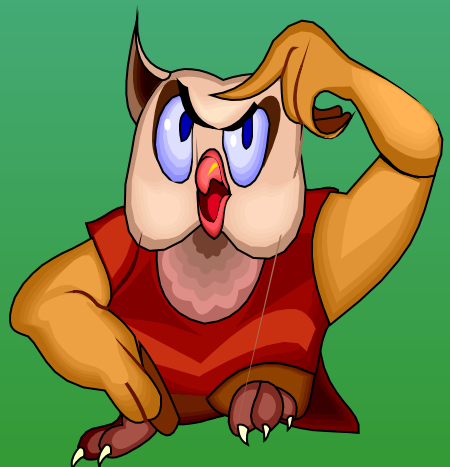

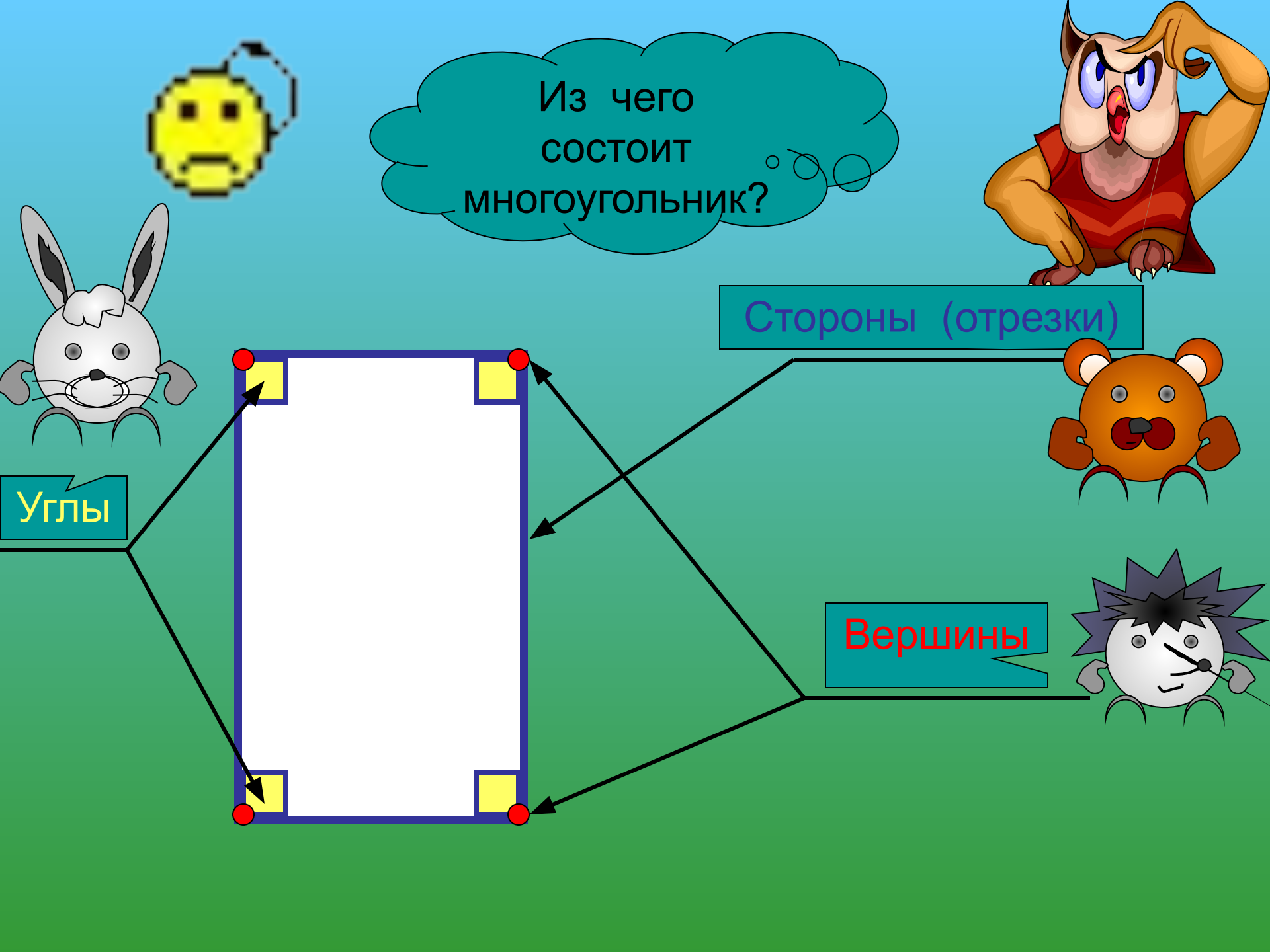

Какие бывают линии?

Из чего состоит многоугольник?
Стороны (отрезки)
Углы
Вершины

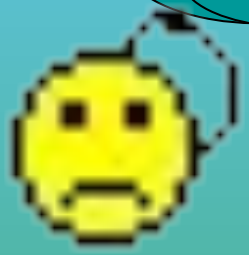

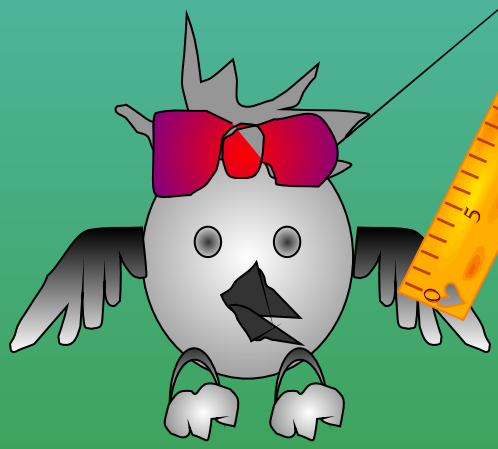

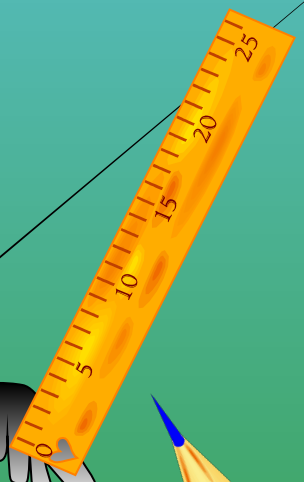

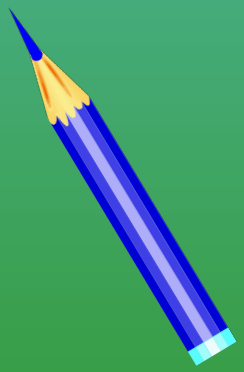

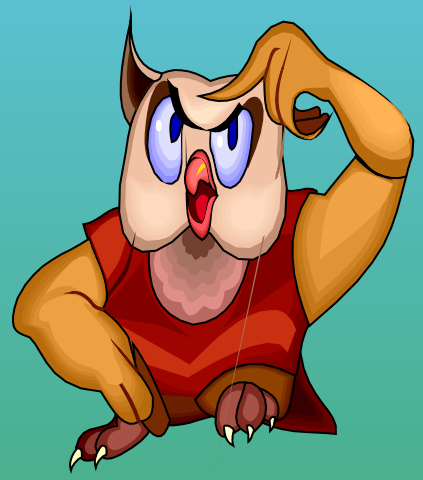

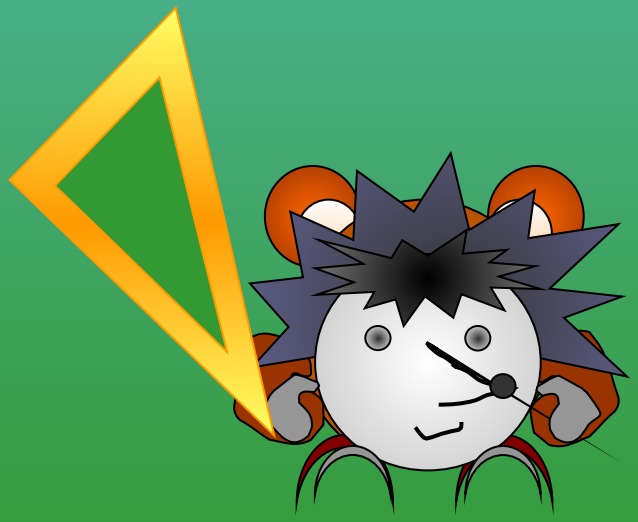

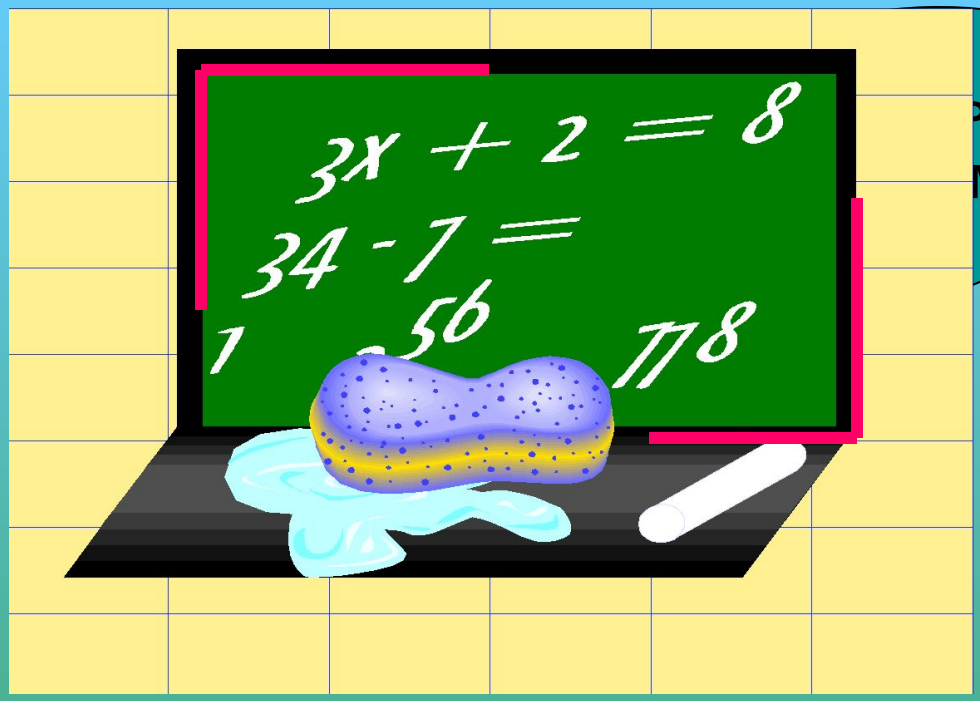

Подумайте, какие инструменты нам понадобятся на уроке?

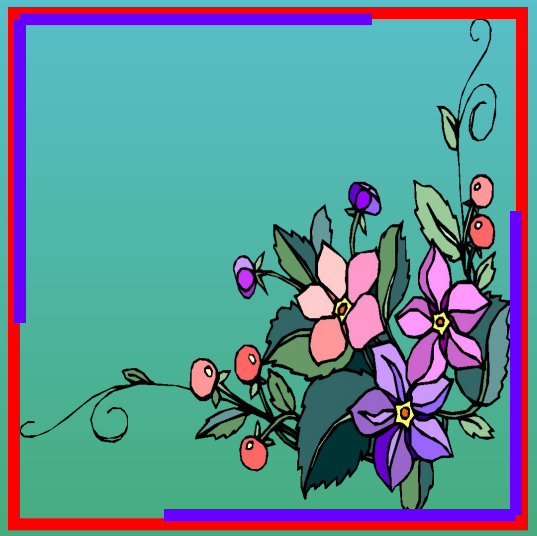

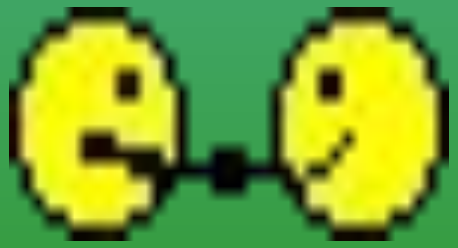

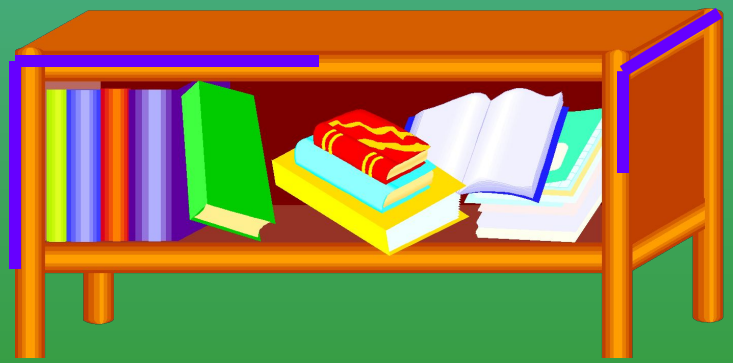

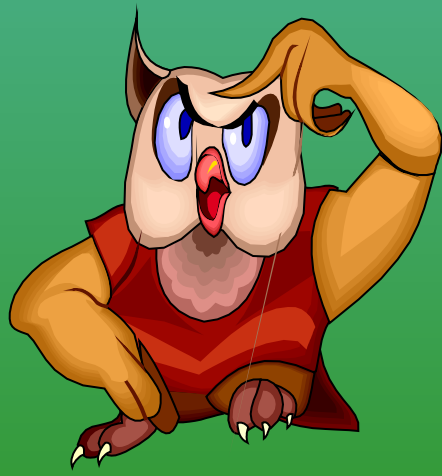

ь углы
мире?

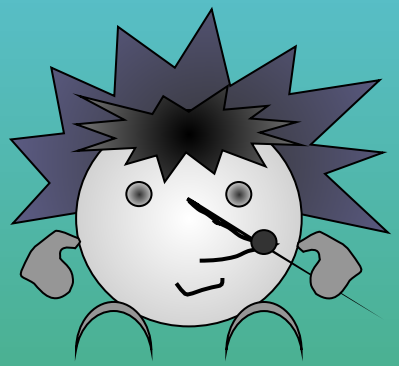

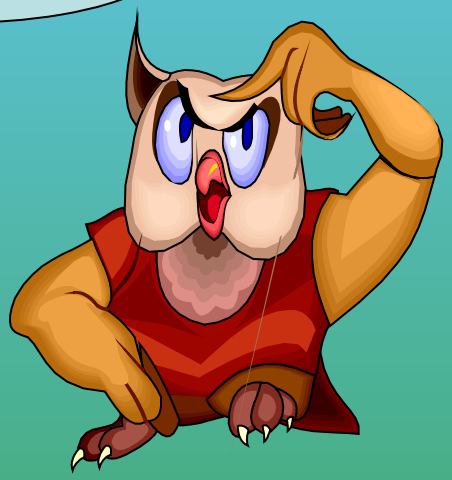

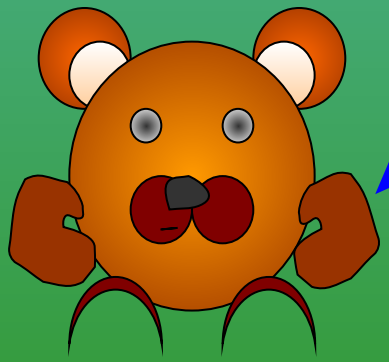

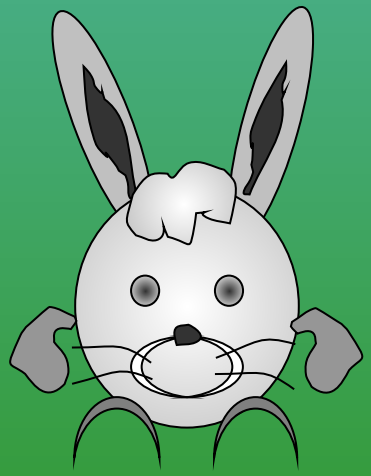

Кто из моих помощников начертил угол? Почему?

Практическая работа

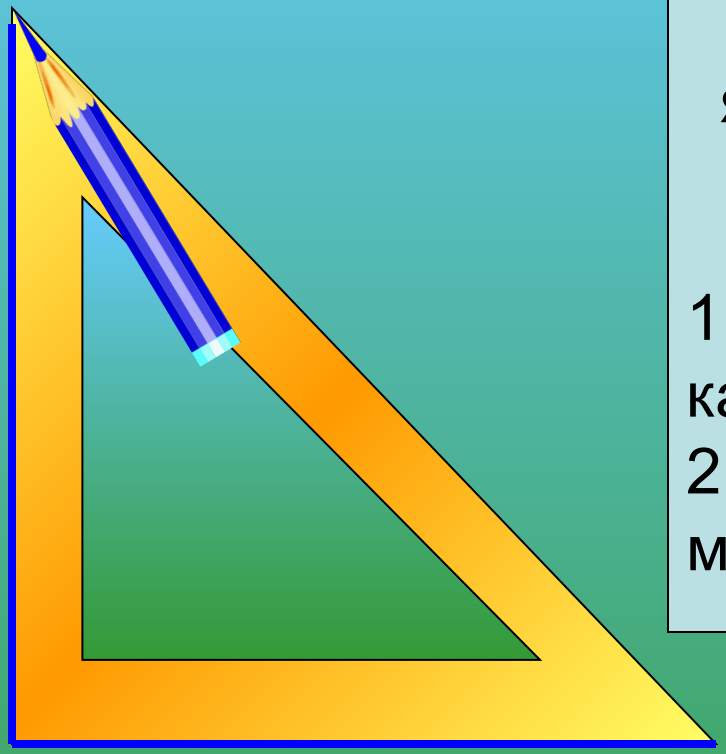

Ребята,
я помогу вам построить
прямой угол

1. Возьмите угольник и карандаш.
2.

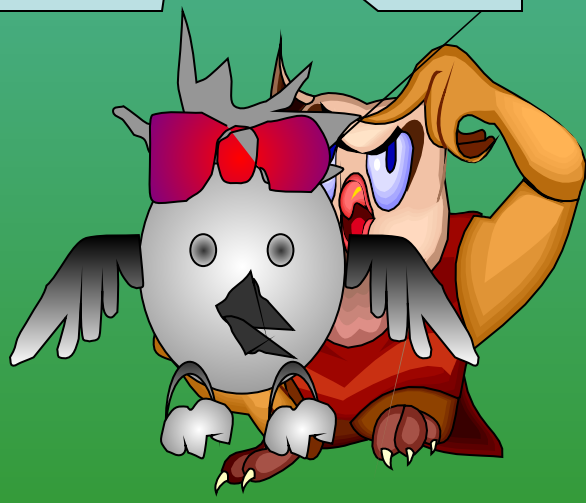

Обведите угол, как у меня на рисунке.

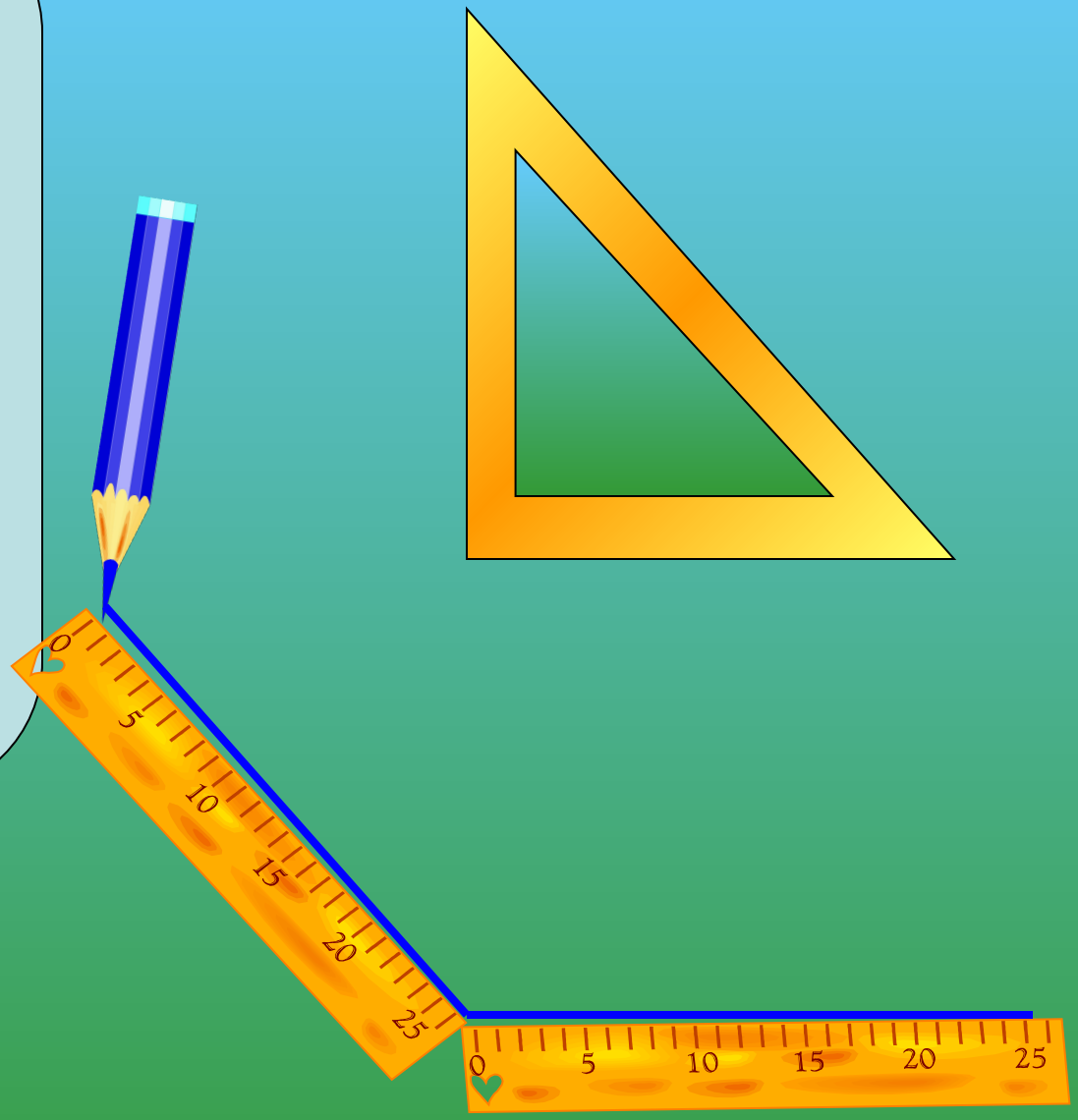

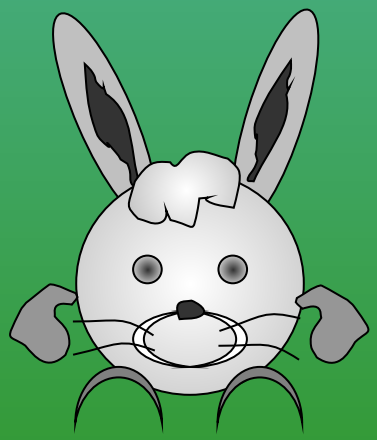

А я помогу построить

тупой угол

1. Возьмите линейку и карандаш.
2. Проведите прямую линию
3. А затем ещё одну, как у меня
4. Приложите угольник. Что скажете?

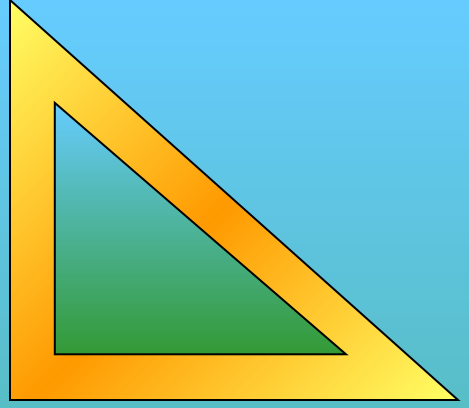

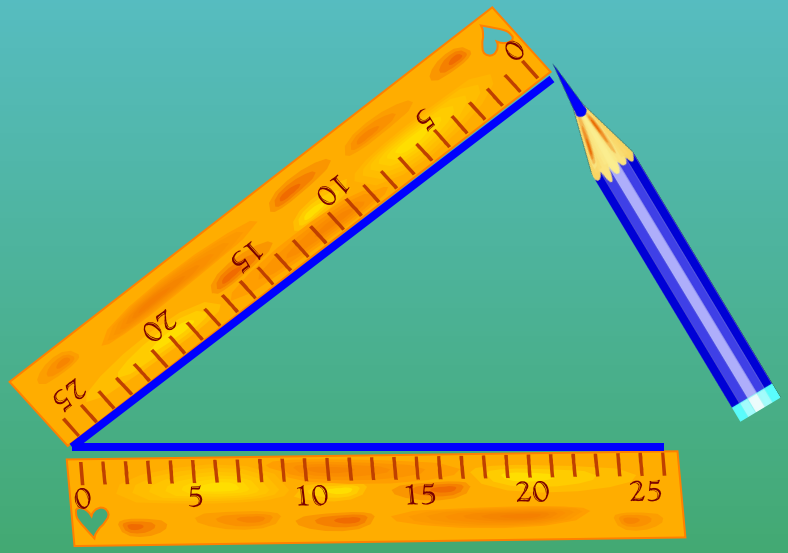

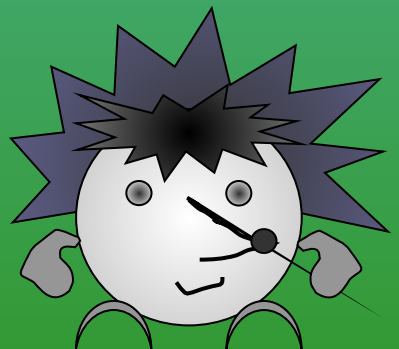

И я, ребята, вам помогу! Строим

острый угол

1. Возьмите линейку и карандаш.
2. Проведите прямую линию
3. А затем ещё одну, как у меня
4. Приложите угольник. Что скажете?

Виды углов

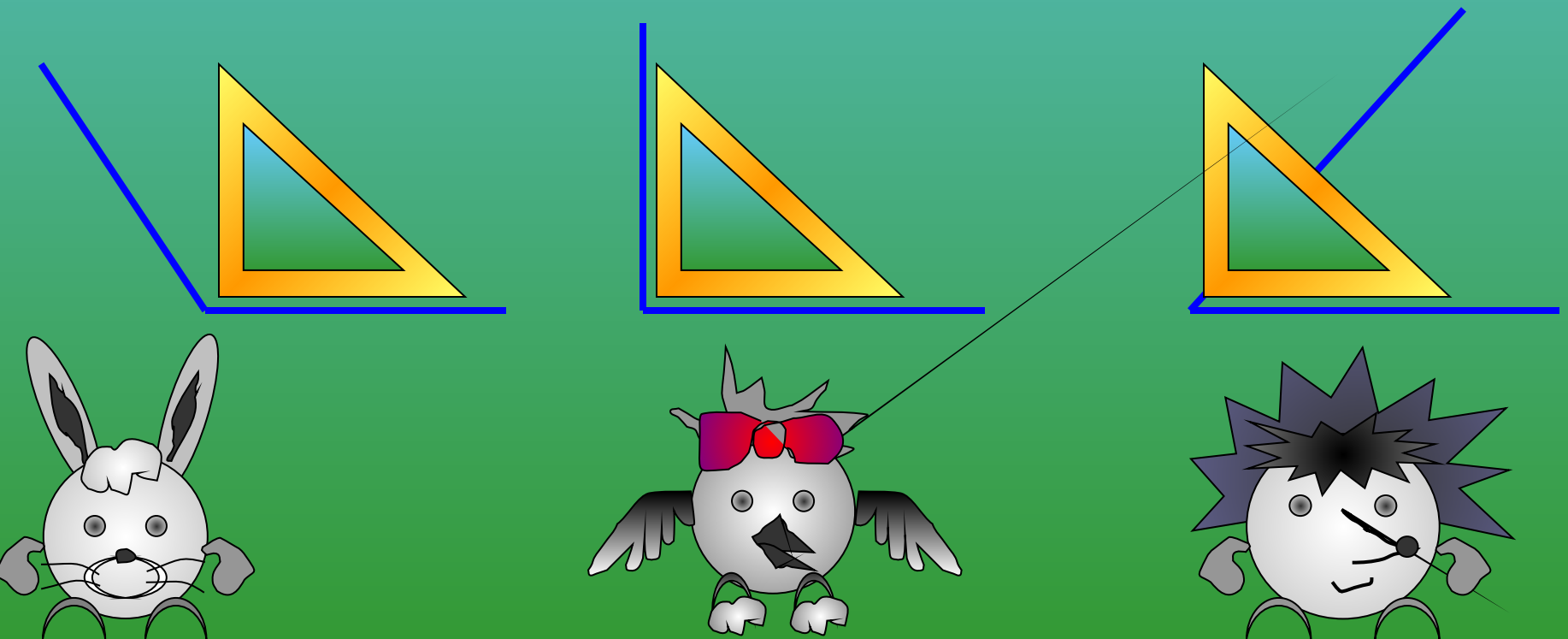

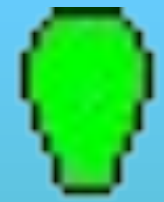

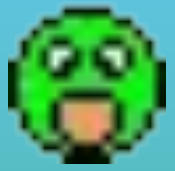

тупой

прямой

острый

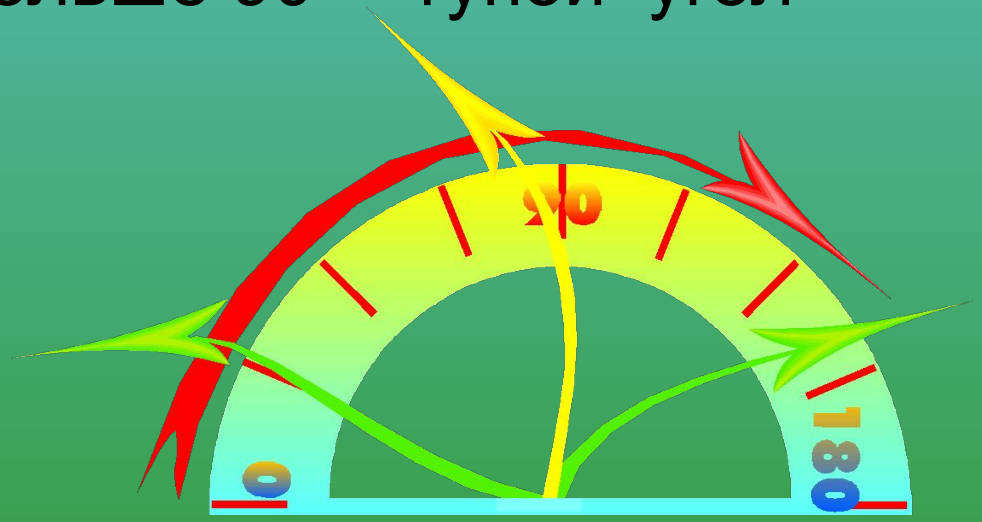

Кроме угольника и линейки для построения углов применяется более точный инструмент – транспортир, линейка с делениями на градусы,

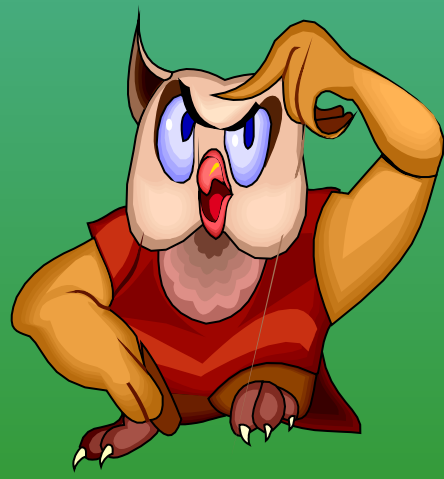

где 90° - прямой угол

от 0° до 90° - острый угол

больше 90° - тупой угол

Задания

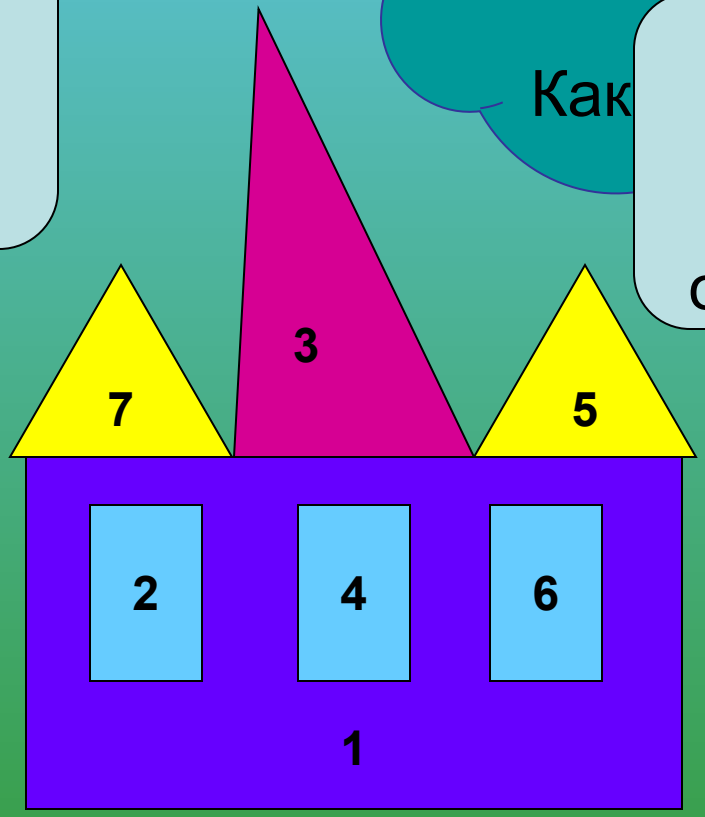

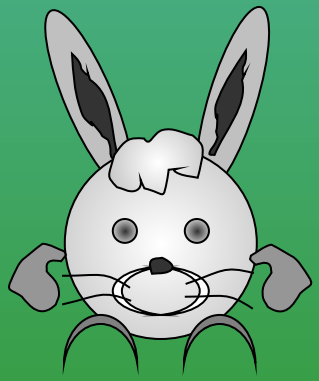

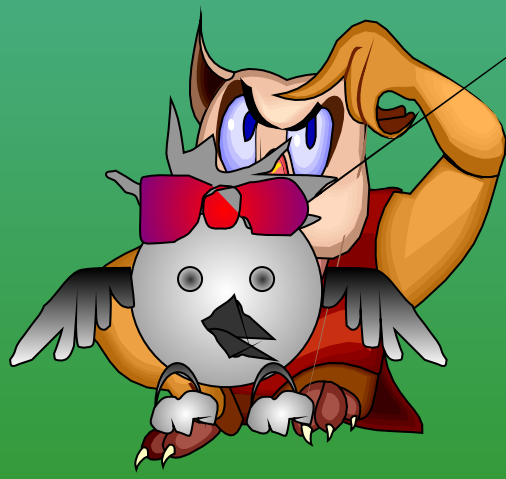

Назовите все фигуры с острыми углами, с прямыми

Как

1, 2, 4, 6
Фигуры, имеющие прямые углы

3, 5, 7
фигуры, имеющие острые углы

Работаем с линейкой – трафаретом

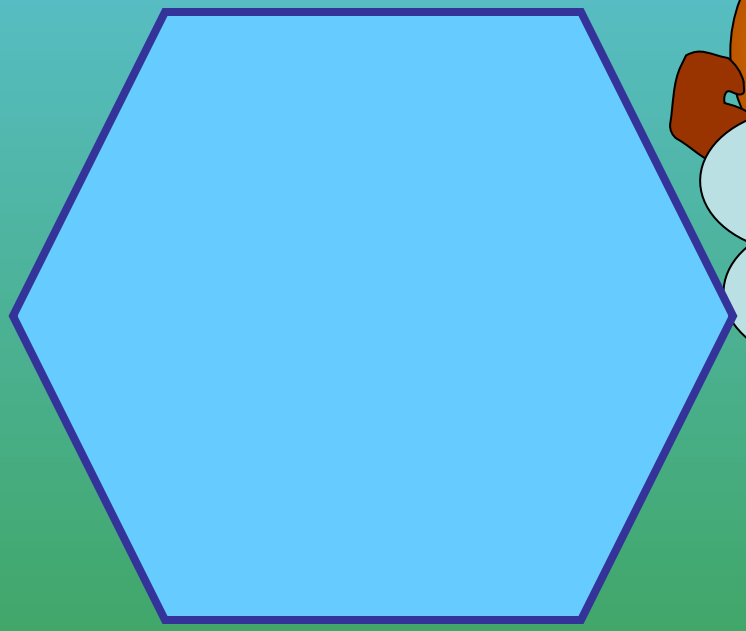

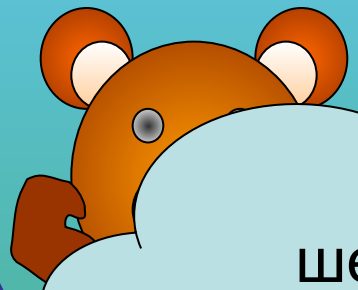

О
шест
Как у
Проверь
Какие

Начертите ещё фигуры с тупыми углами? Как они называются?

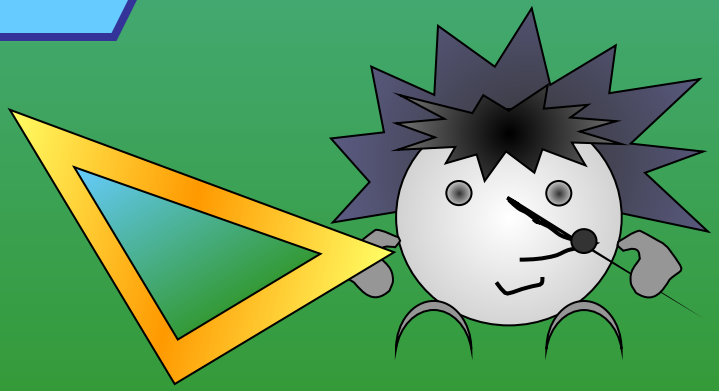

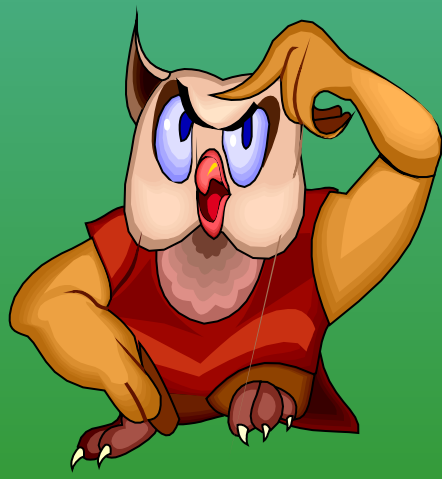

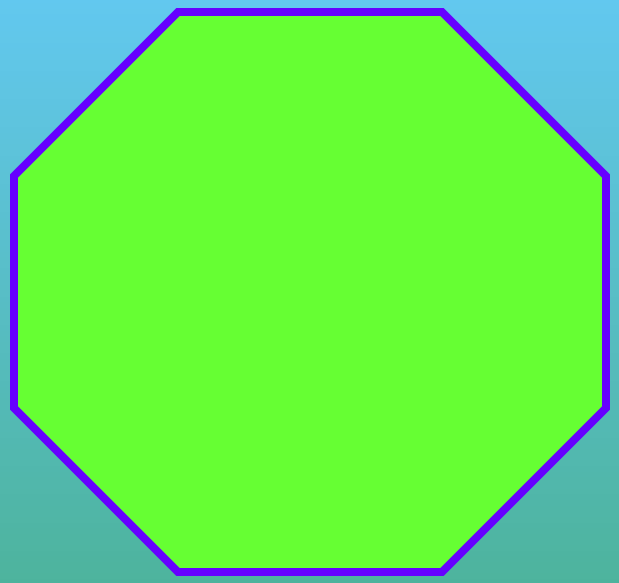

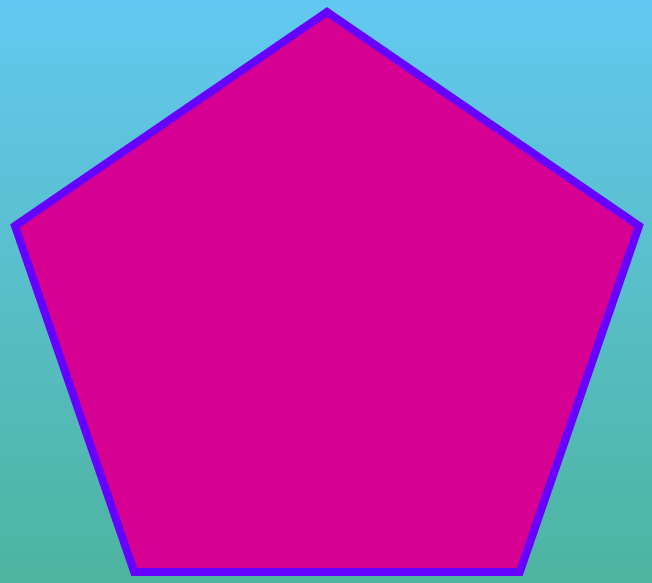

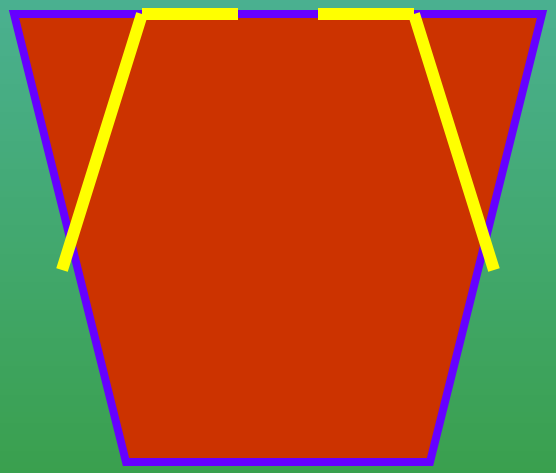

Трапеция

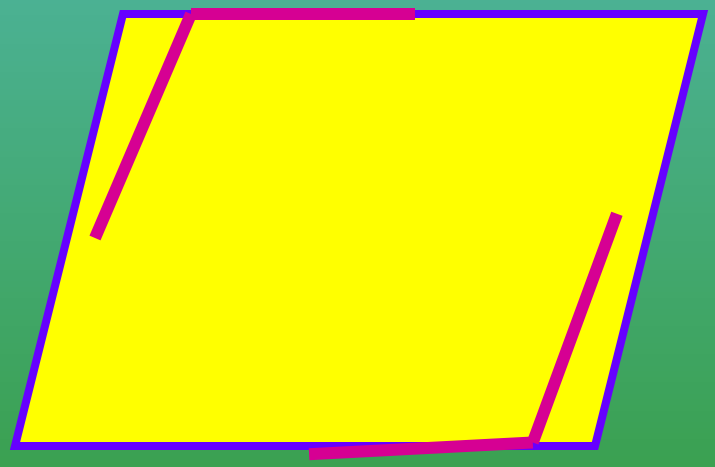

Параллелограмм

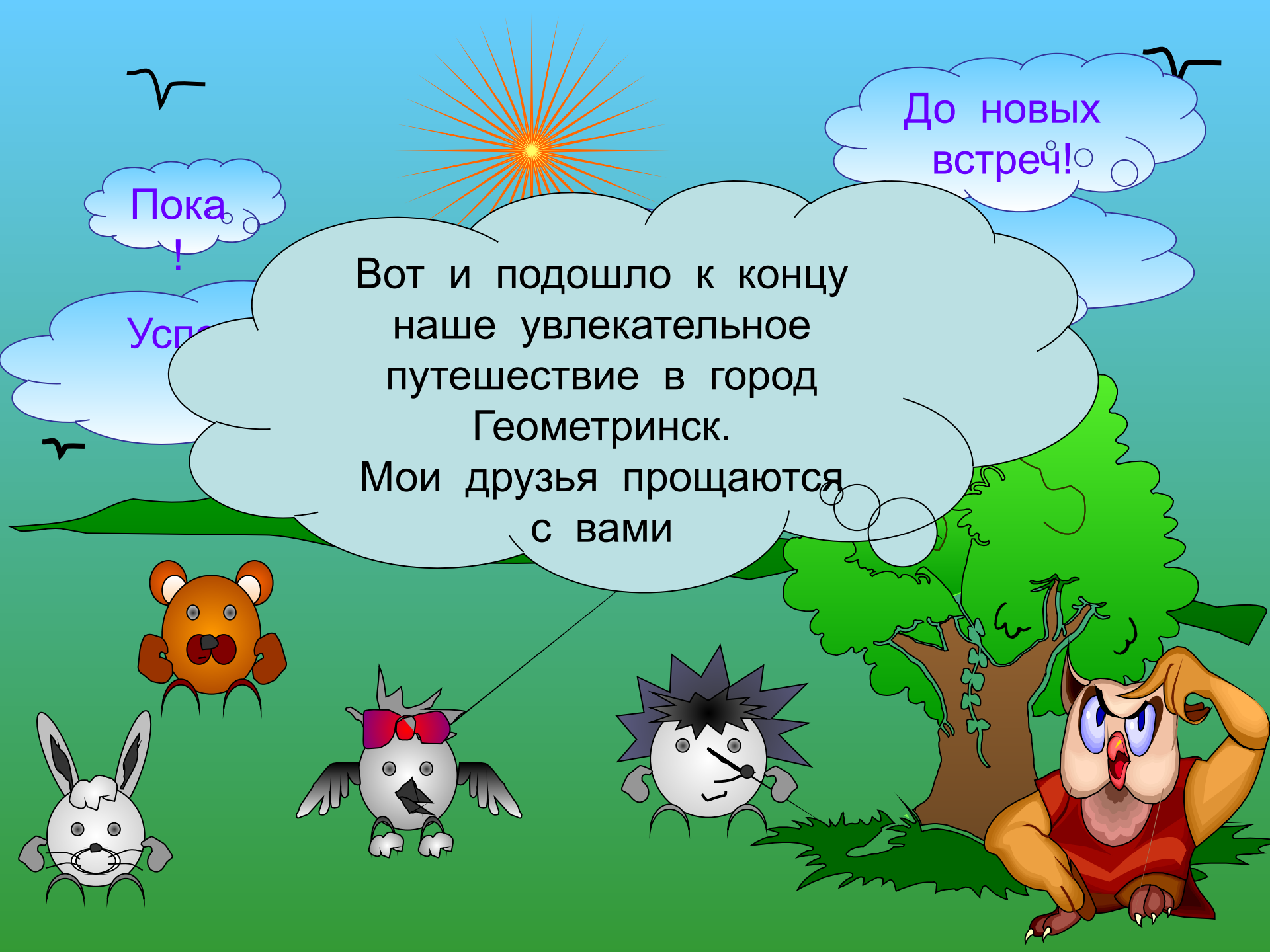
До новых встреч!
Пока !
Вот и подошло к концу наше увлекательное путешествие в город Геометринск.
Мои друзья прощаются с вами

Виды линий

кривые

прямые

замкнутые

незамкнутые

назад

Угол

Два луча, исходящие из одной точки, называются углом

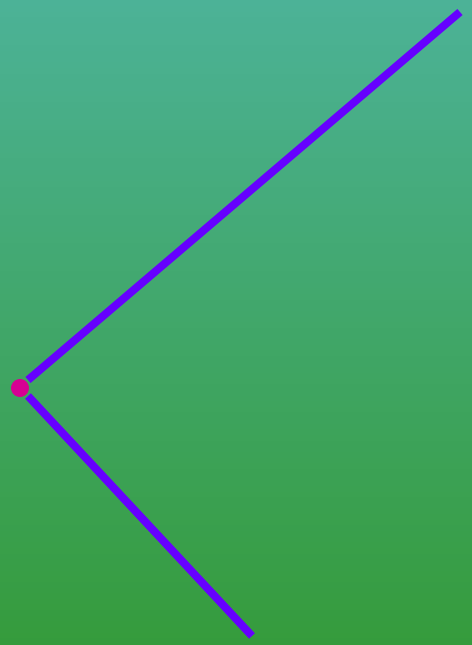

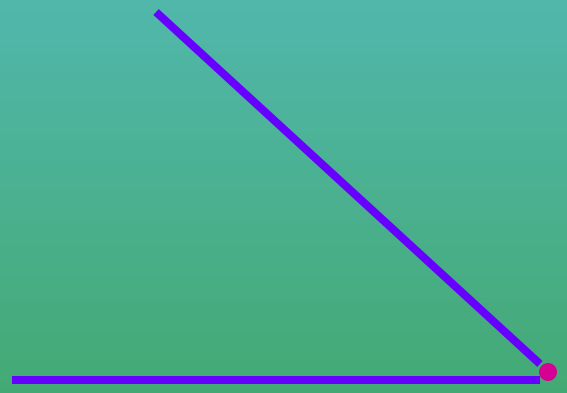

назад

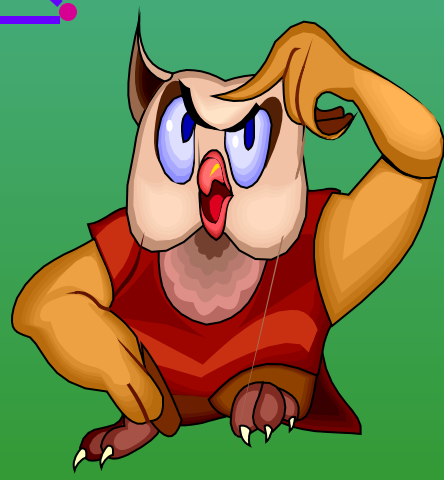

Ссылки

- 5000 забавных изображений. www.CD.BOOM.COM
- Н.В.Елкина, Т.И.Тарабарина. 1000 загадок. Ярославль, «Академия развития», 1997