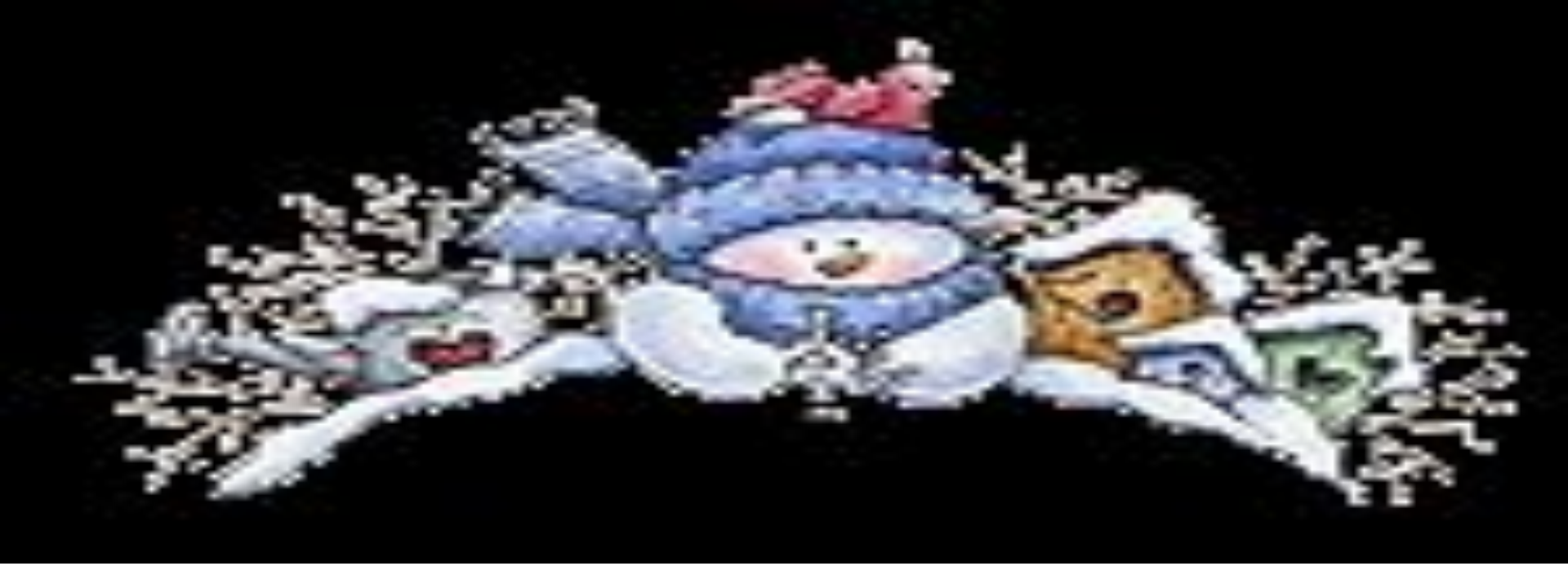

# МАТЕМАТИЧЕСКИЙ ДИКТАНТ

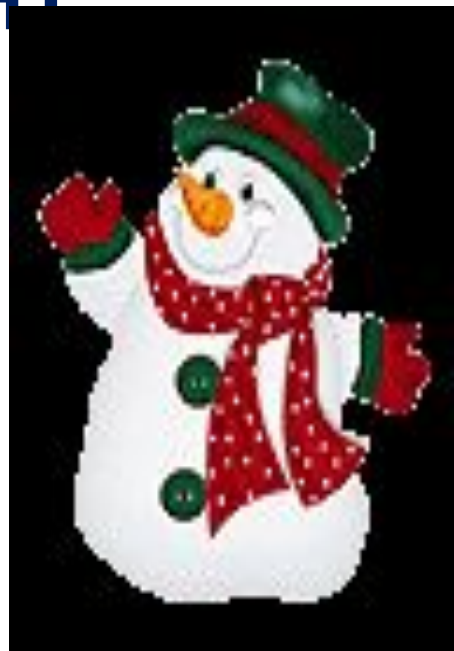

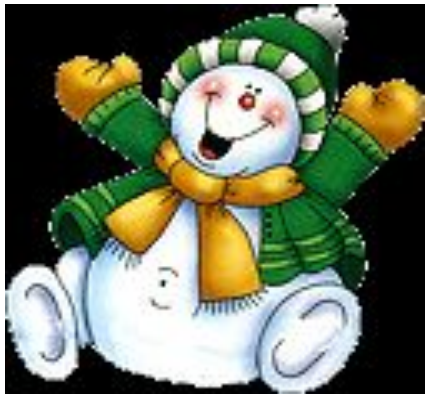

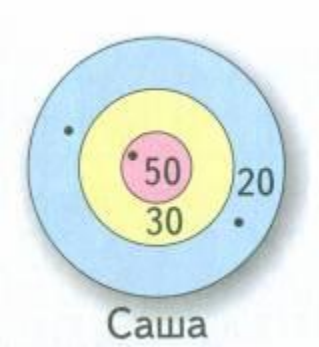

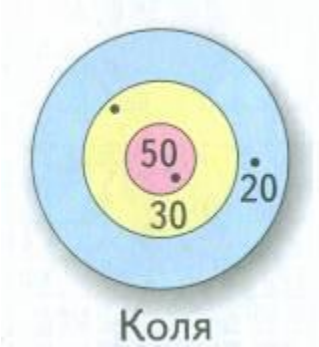

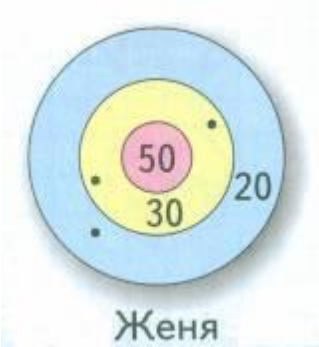

аша, Коля и Женя участвовали в ревнованиях по стрельбе. Кто из них набрал больше всего очков, и кто занял второе и третье места?

# «Какое число пропущено?»

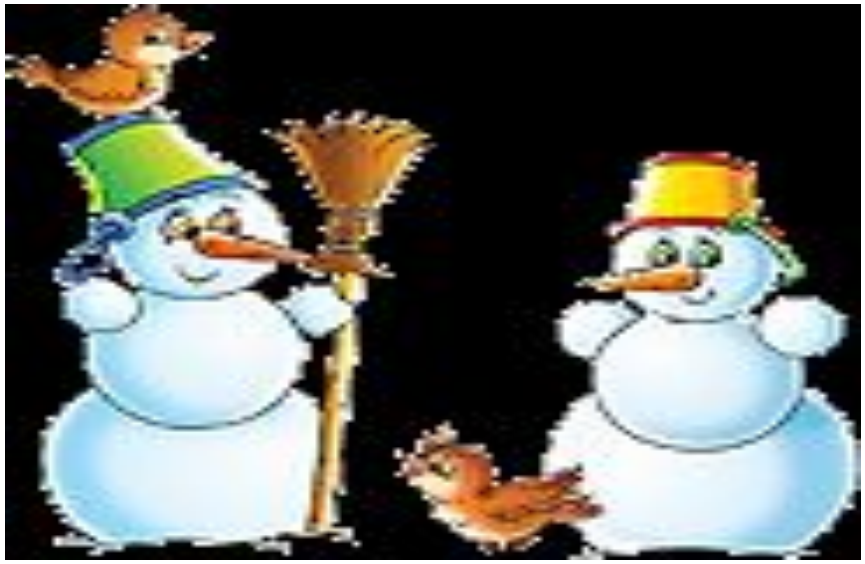

**1 ВАРИАНТ**

* + 15 = 20

15 – * = 8

**2 ВАРИАНТ**

* – 9 = 7

90 + * = 100

# «Какое число пропущено?»

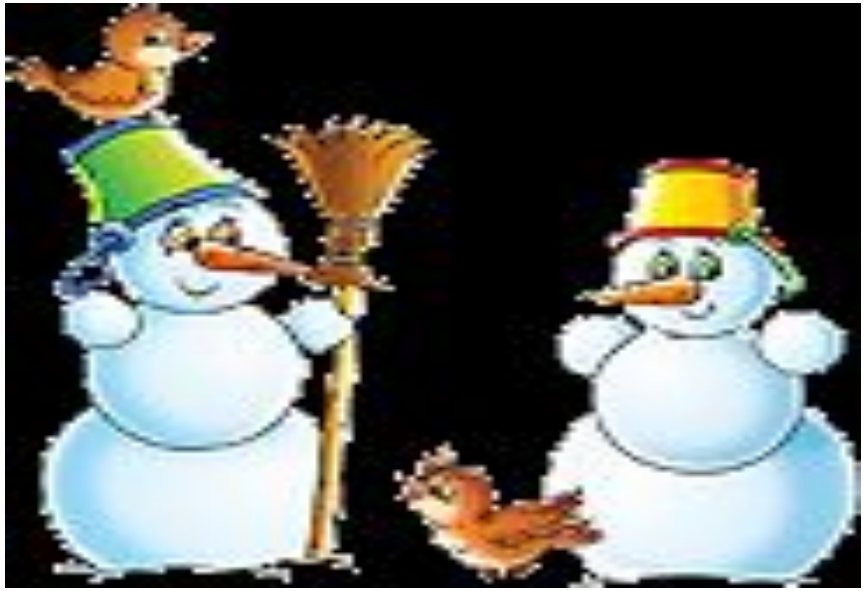

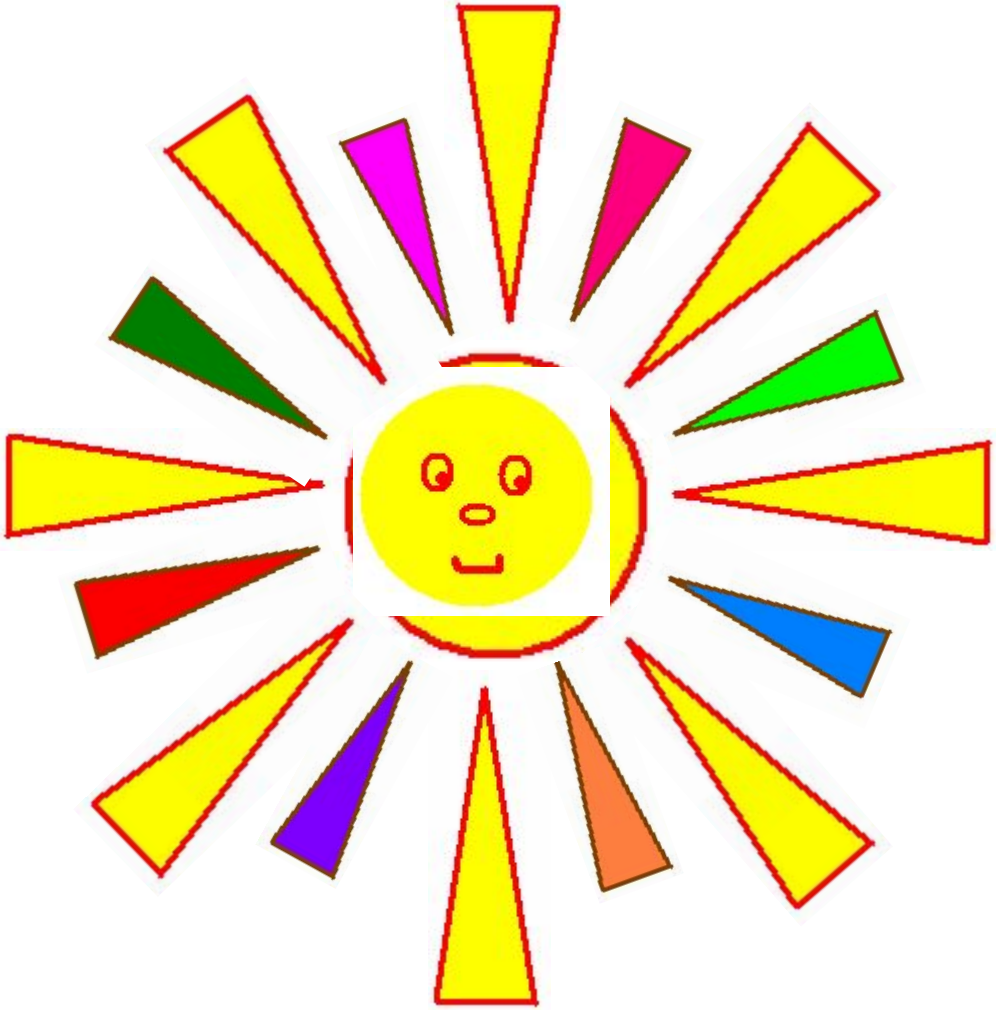

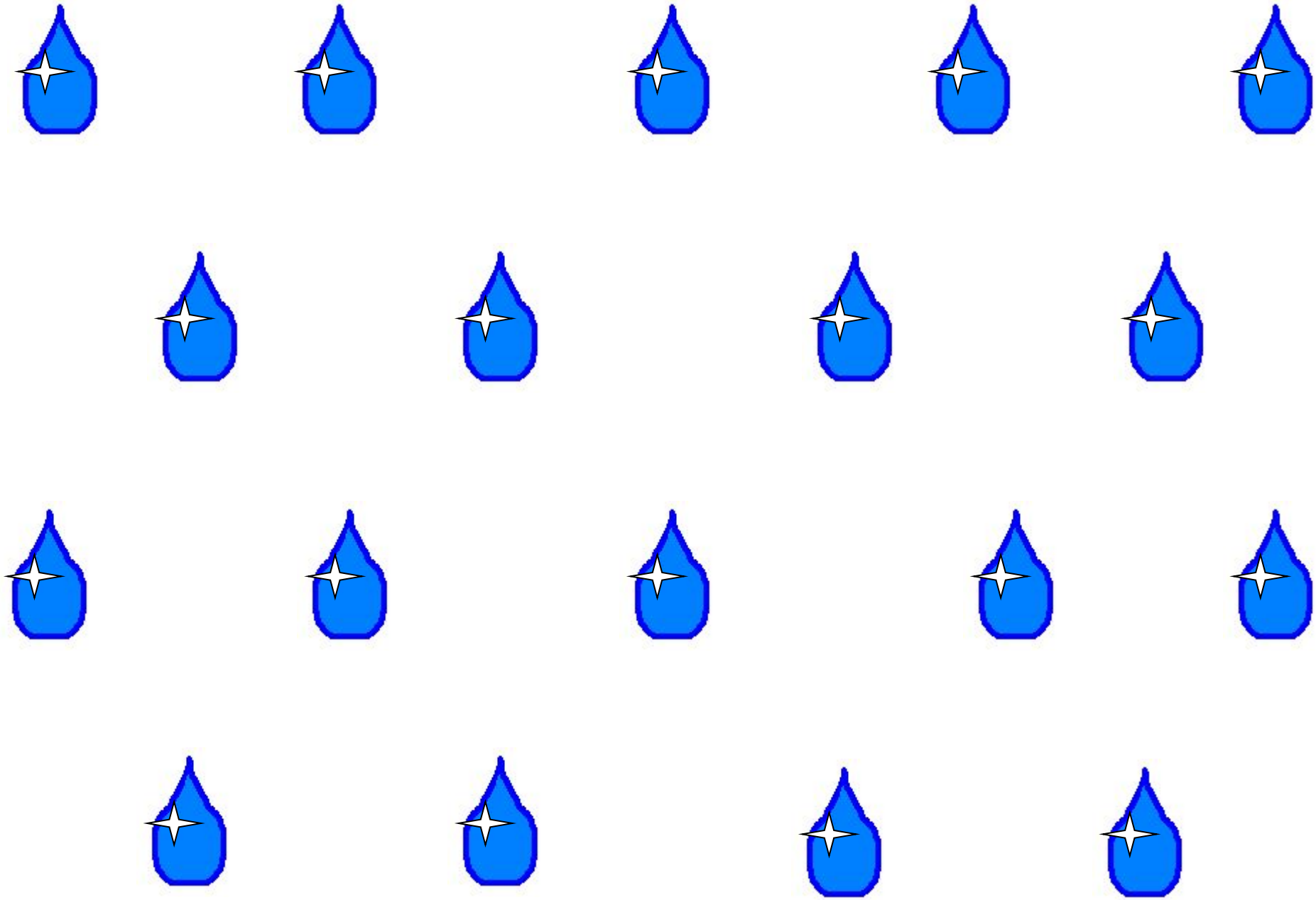

**1 ВАРИАНТ**

5 + 15 = 20

15 – 7 = 8

**2 ВАРИАНТ**

16 – 9 = 7

90 + 10 = 100

# На прилавке в магазине можн встретить много разных товаров.

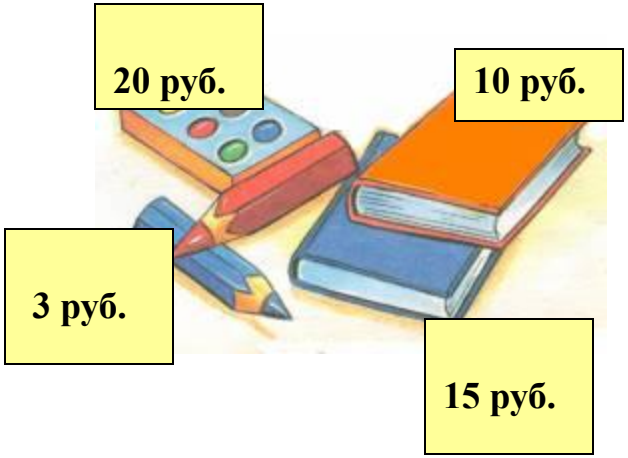


Но в кармане у тебя только 30 рублей. Что ты можешь купить в этом магазине на свои деньги? Сколько сдачи должен сдать тебе продавец.

# По каким признакам можно разделить фигуры, изображённые на рисунке, на группы

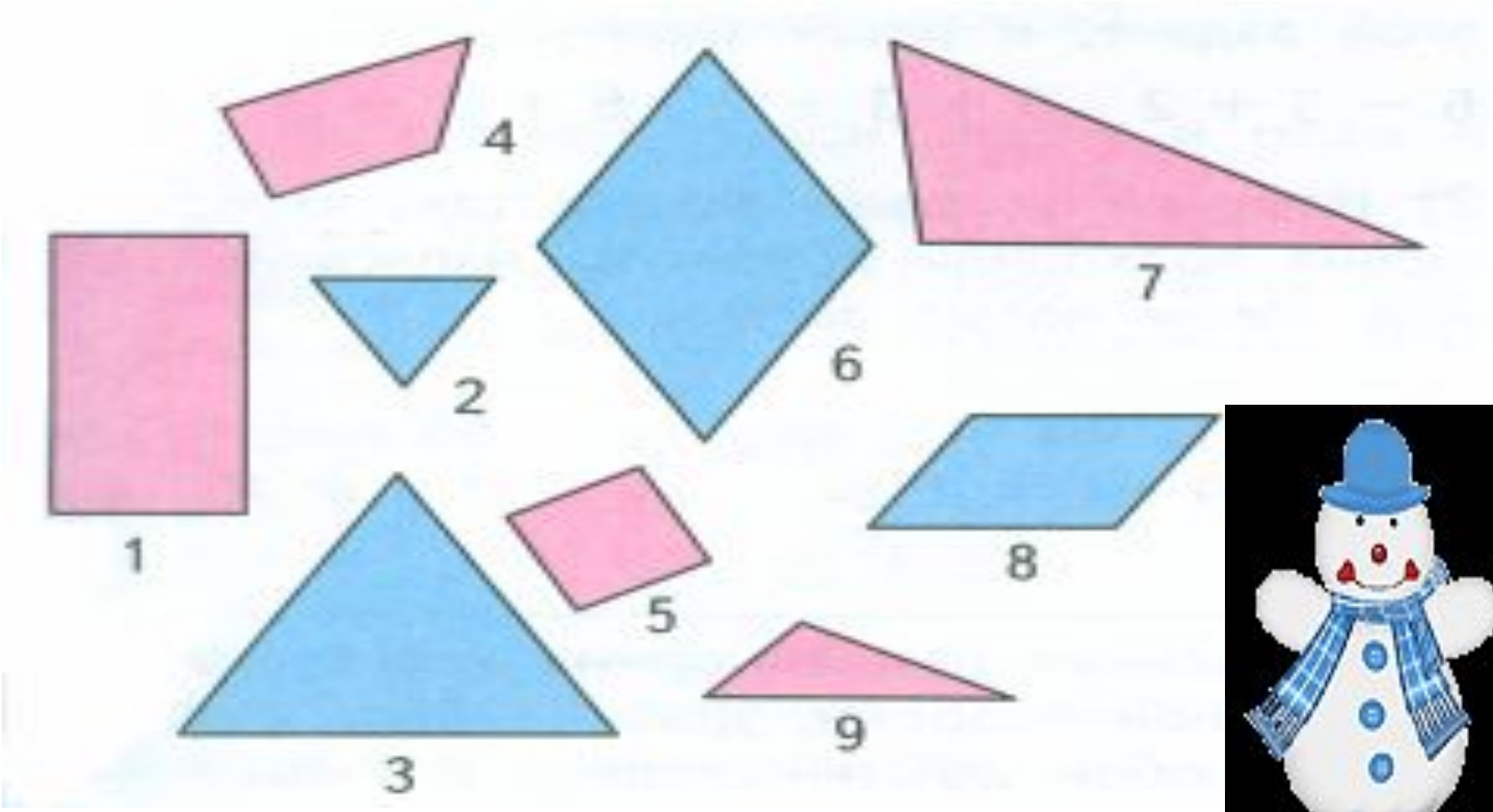

# Определи, какая фигура пропущена?

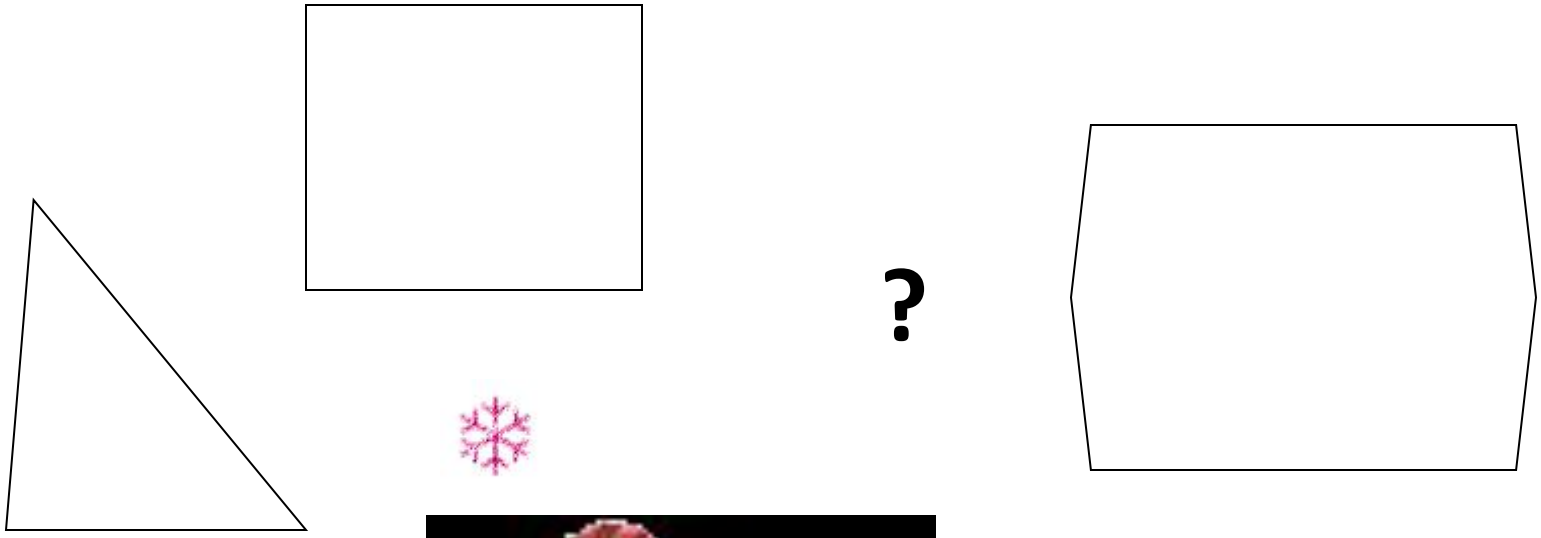


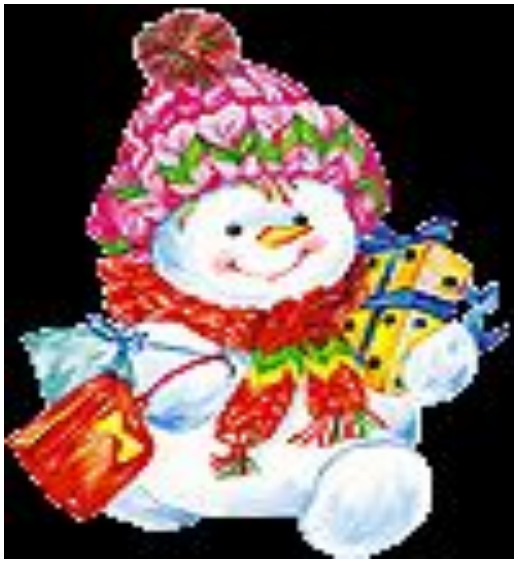

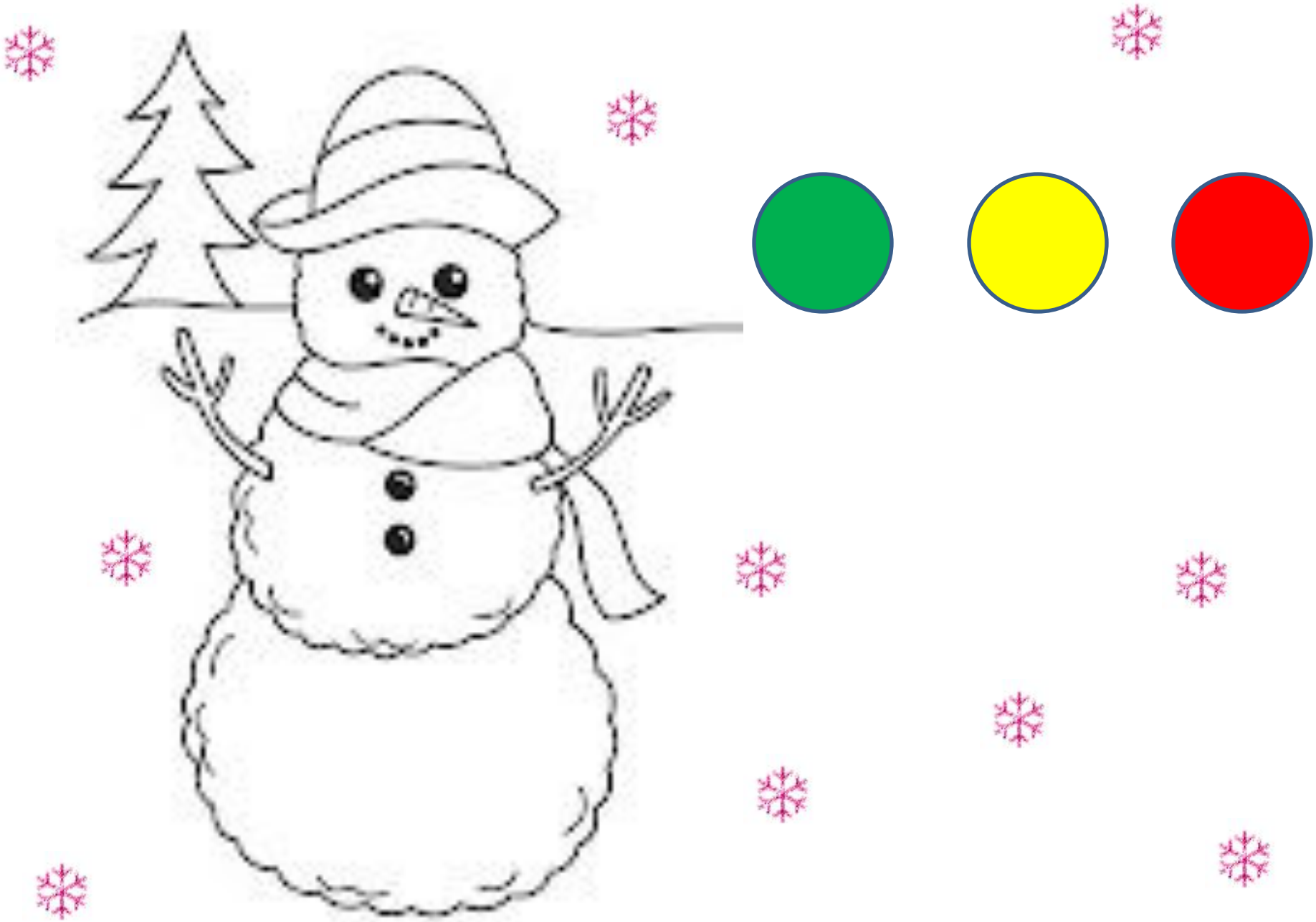