Урок математики по теме «Линейные неравенства» для 8 класса

Автор: Цветкова Ольга Валентиновна,
учитель математики

ГБОУ гимназия №205

г. Санкт- Петербург

2012 г.

Назовите ошибки в решении линейного неравенства:

$$5 - 2(4x + 1) \geq -2(3x - 2) - 5$$

$$5 - 8x - 2 \geq -6x \overset{+4}{\cancel{-2}} - 5$$ **(неверно раскрыты скобки)**

$$-8x + 6x \geq \overset{+2}{\cancel{+4}} - 5 \overset{+2}{\cancel{-2}} - 5$$ **(при переносе слагаемого в правую часть неравенства не изменен знак слагаемого на противоположный**

$$-2x \geq \overset{-4}{\cancel{-1}}4$$

$$x \overset{\leq}{\cancel{\geq}} \overset{2}{\cancel{2}}$$ **(не изменен знак неравенства на противоположный)**

Ответ: $\overset{(-\infty;\, 2]}{\cancel{(2; \infty)}}$ **(неверно записан промежуток)**

Системы неравенств

Система неравенств	Изображение решения на числовом луче	Числовой промежуток	Название числового промежутка	Оценить свое решение («+» / «-», в чем ошибка)
	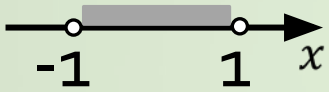	$(-1; 1)$	интервал	
	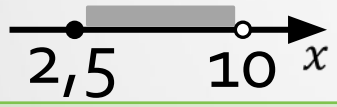	$[-2{,}5; 10)$	полуинтервал	
	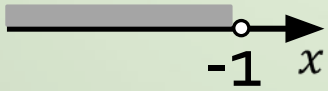	$(-\infty; 1)$	открытый луч	
	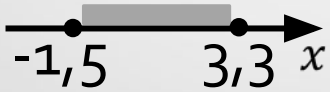	$[-1{,}5; 3{,}3]$	отрезок	
	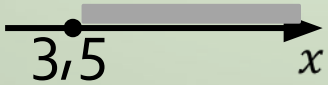	$[3{,}5; +\infty)$	закрытый луч	
	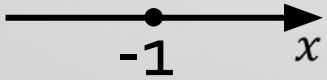	-1	точка	

Графический способ

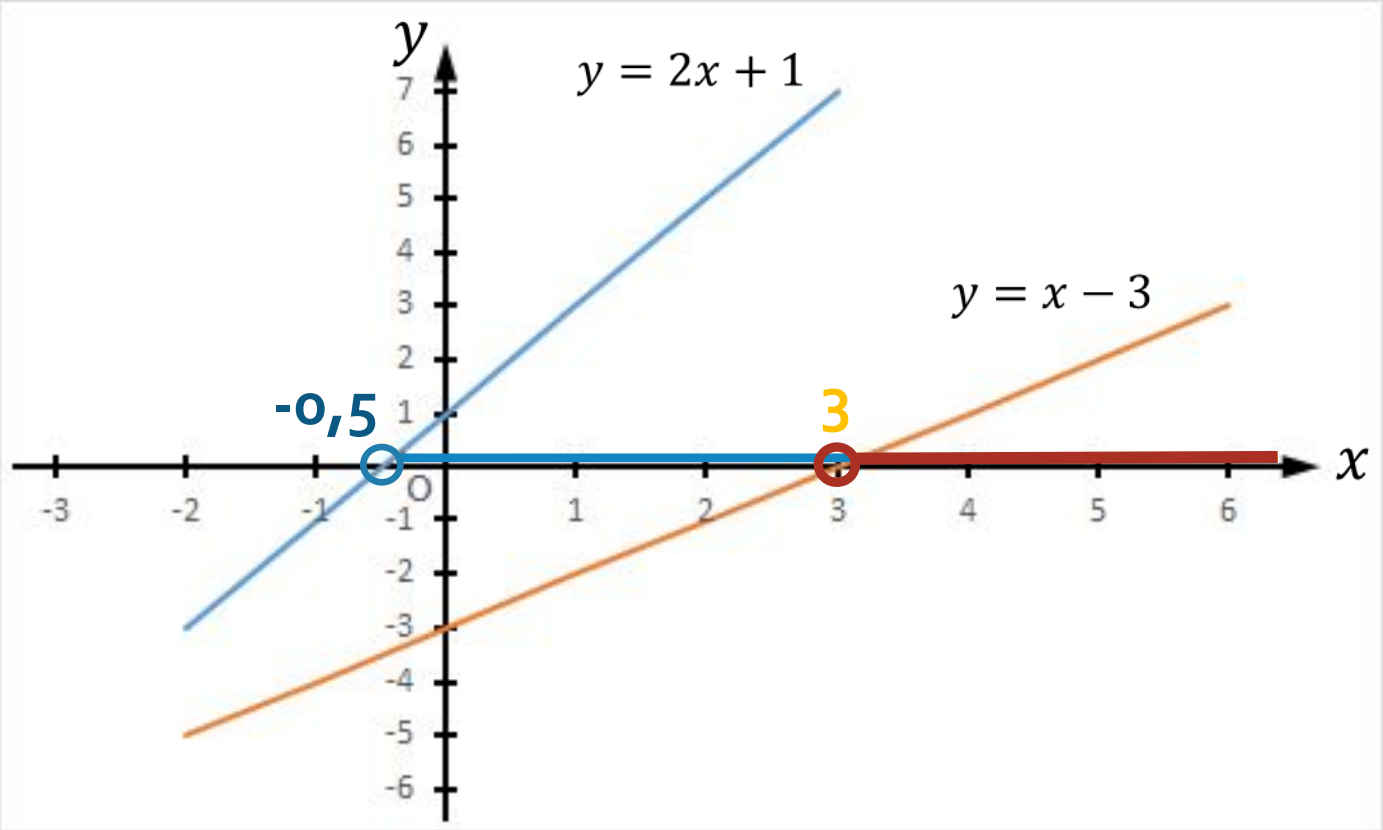