Окружность

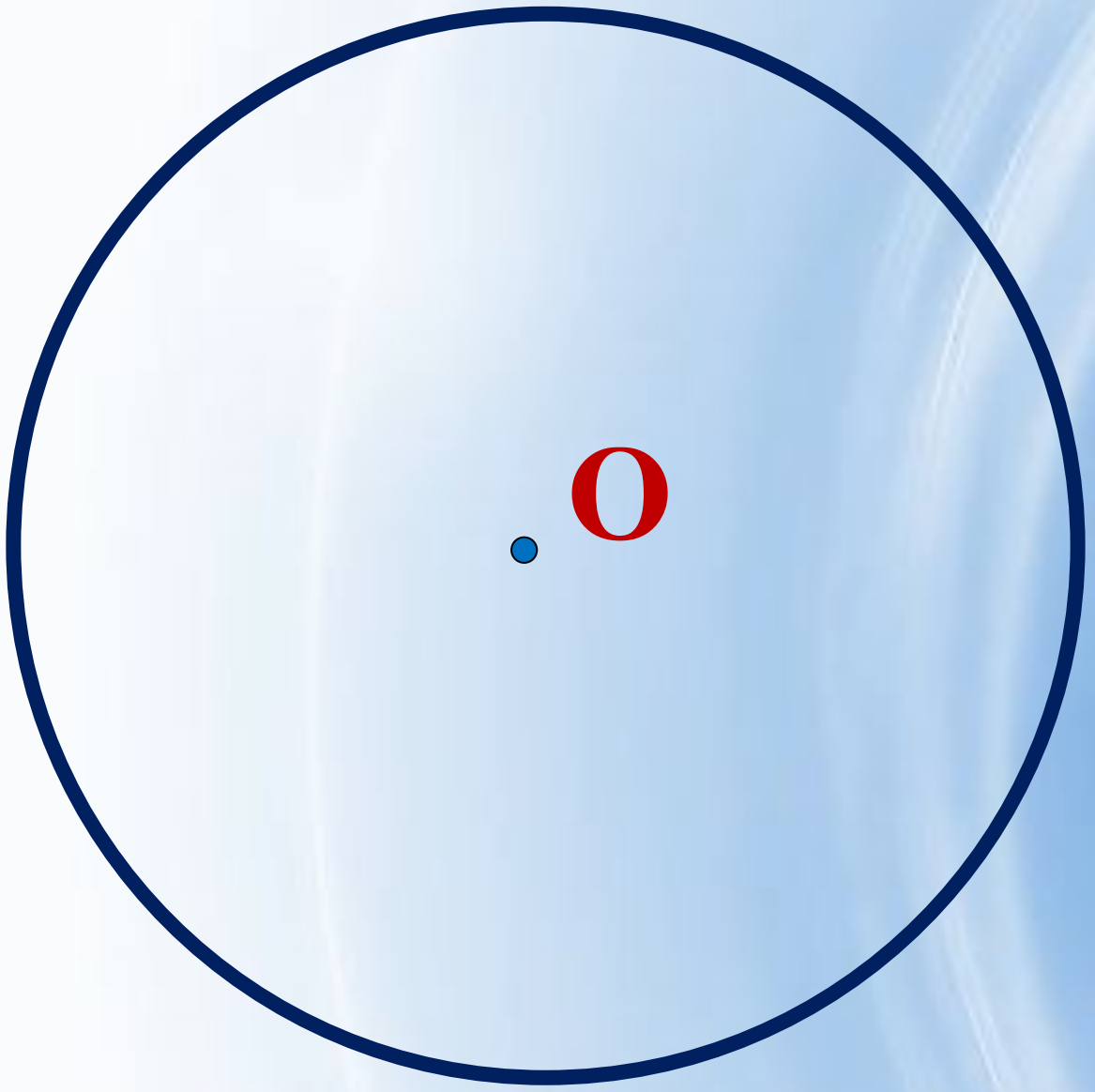

1. Отметьте в тетради точку и назовите её буквой О.

2. Возьмите циркуль , раздвиньте «ножки» циркуля на расстояние 3 см.

3. Поставьте иголку циркуля в точку О, а другой «ножкой» циркуля проведите замкнутую линию.

Окружность – это замкнутая линия, состоящая из точек, которые одинаково удалены от центра.

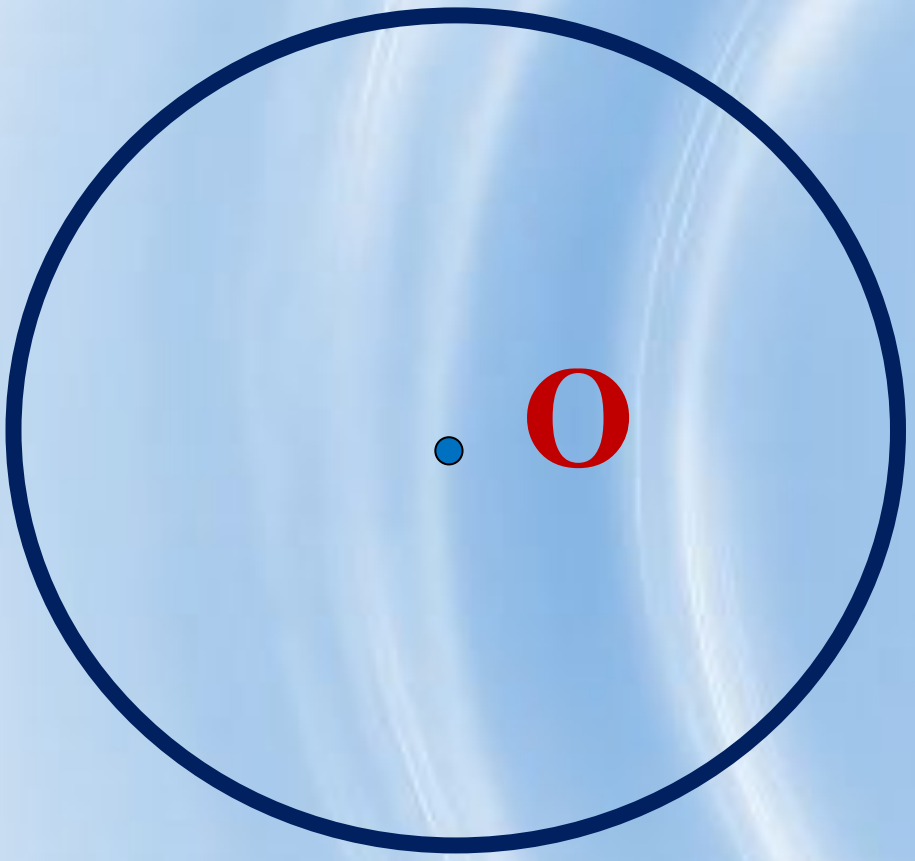

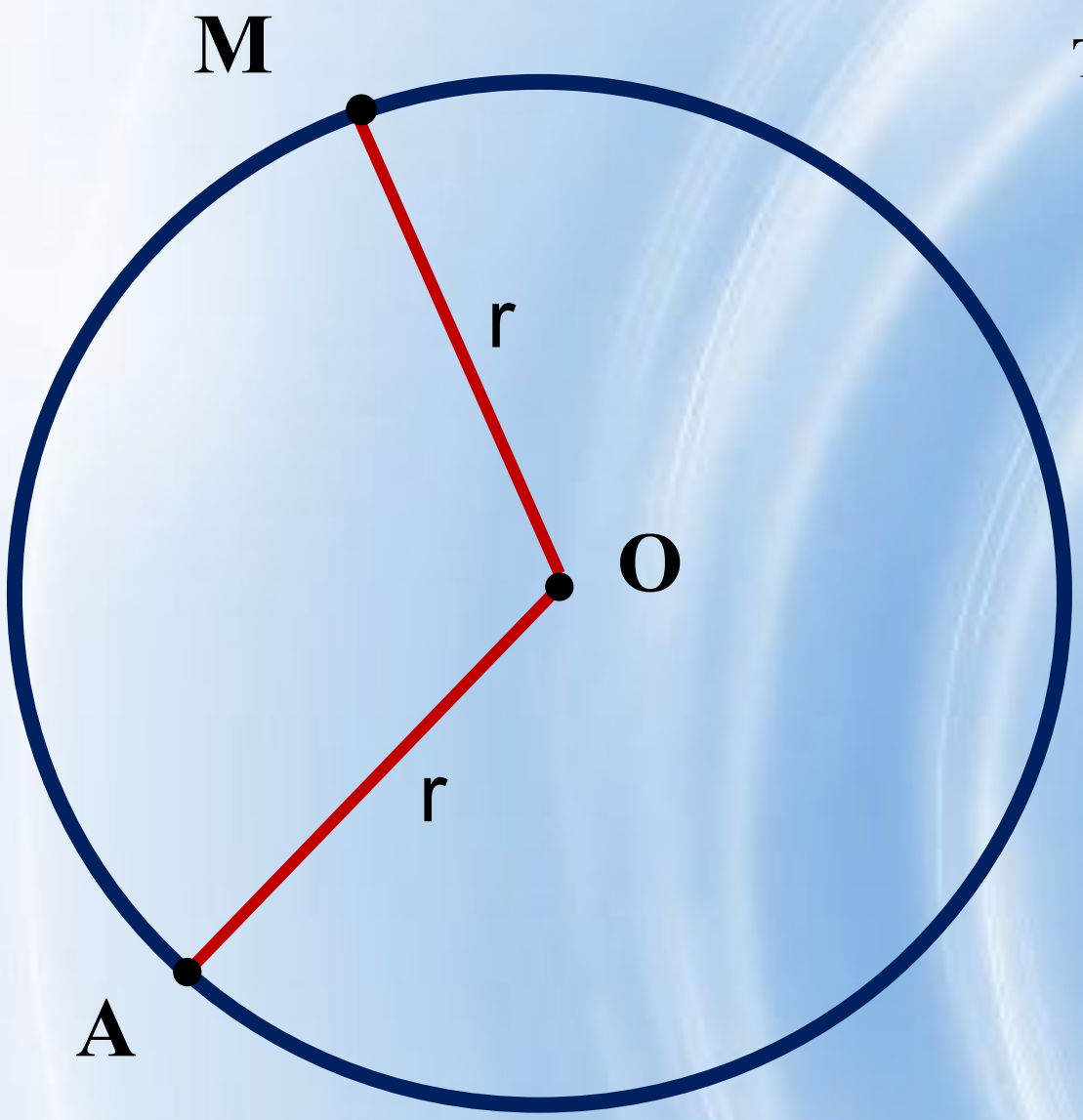

Точка О –называется центром окружности

Отметим на окружности две точки А и М.

Соединим точки О и М, О и А.

Отрезки ОА и ОМ – называются радиусами окружности.

Радиус обозначается латинской буквой r.

Радиус окружности – это отрезок, который соединяет центр окружности и точку на окружности.

Постройте в тетради две окружности с радиусом 2 см. Закрасьте внутреннюю область одной окружности.

Круг

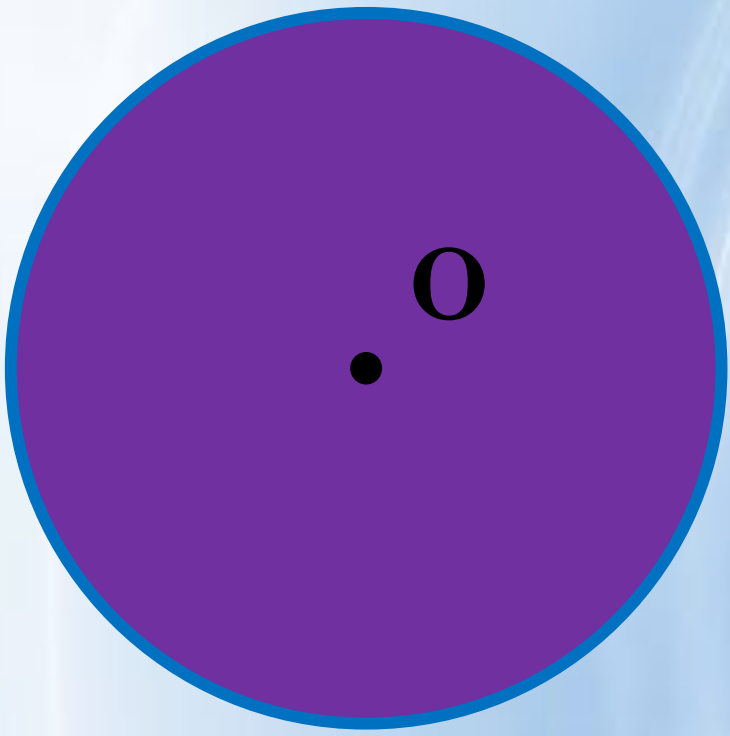

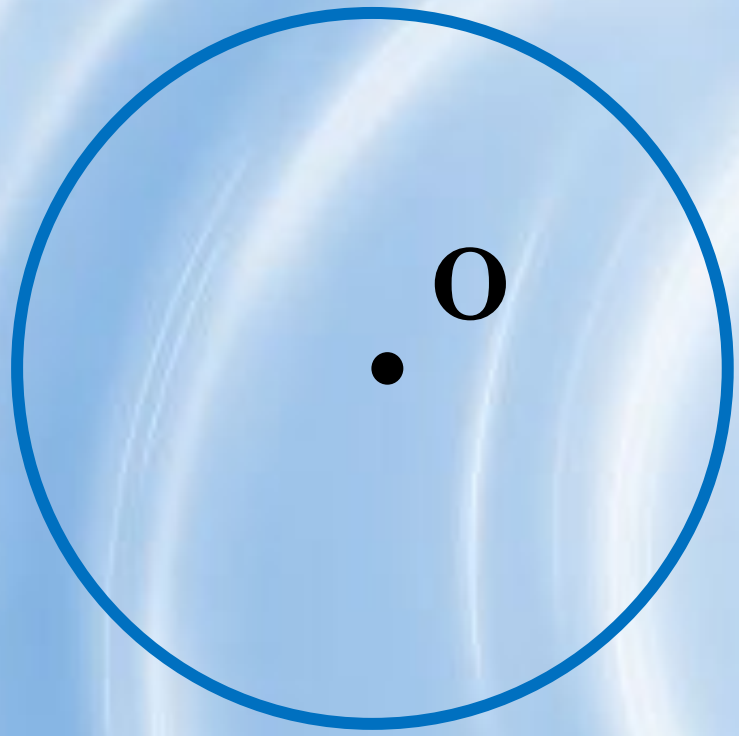

Окружность

КРУГ – геометрическая фигура, состоящая из всех точек плоскости, находящихся внутри окружности (включая саму окружность).

ОКРУЖНОСТЬ – геометрическая фигура, состоящая из всех точек, расположенных на одинаковом расстоянии центра окружности.

Какие предметы имеют форму круга, а какие имеют форму окружности?

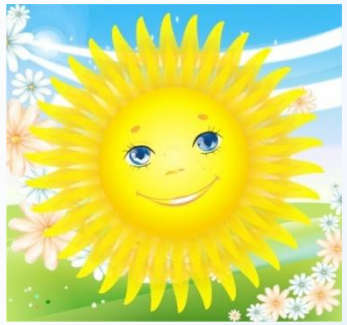
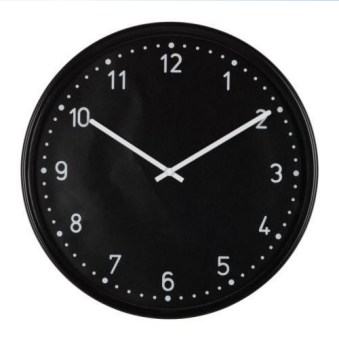
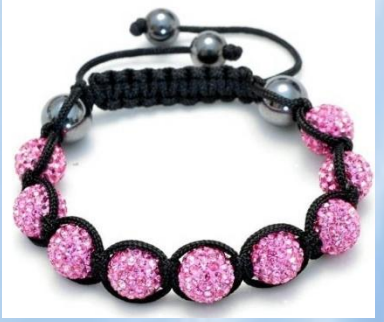
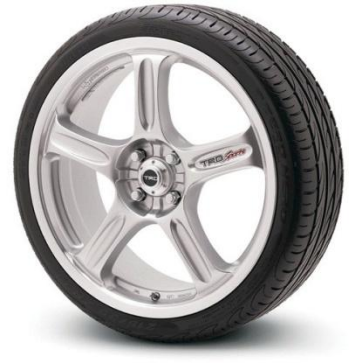
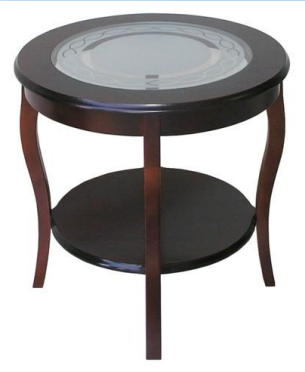
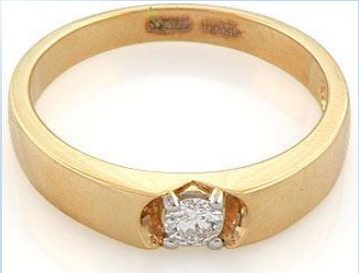
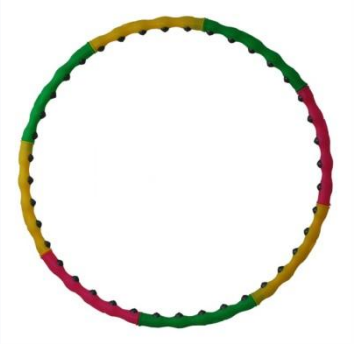
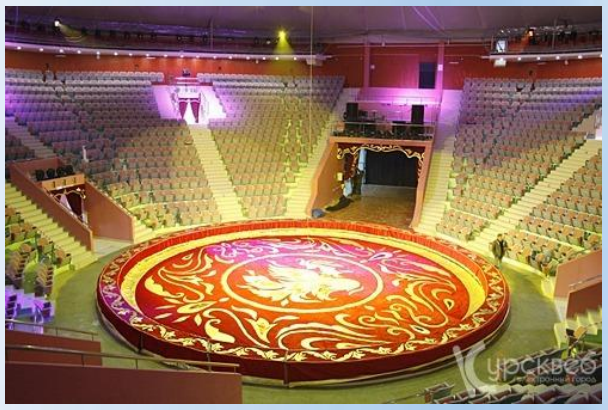
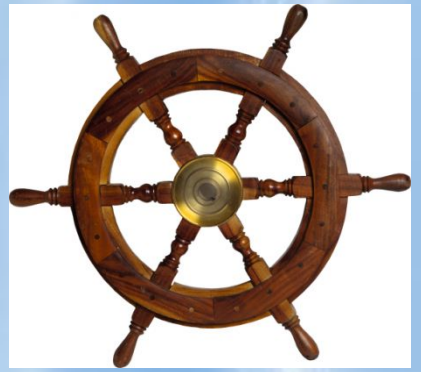
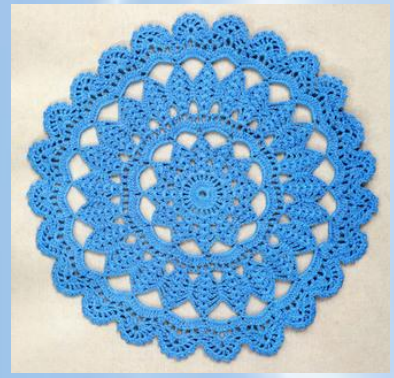
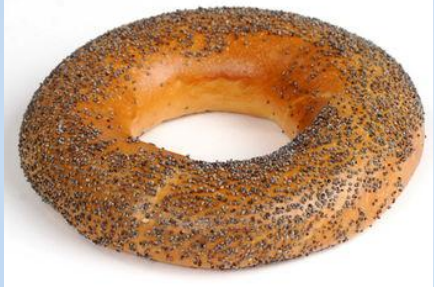
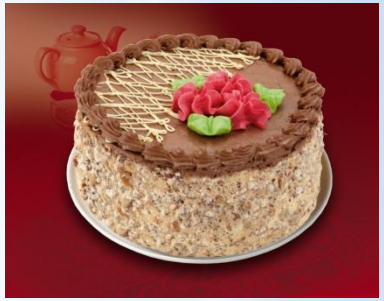
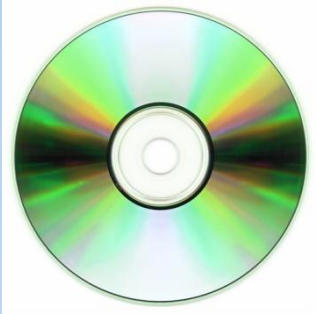
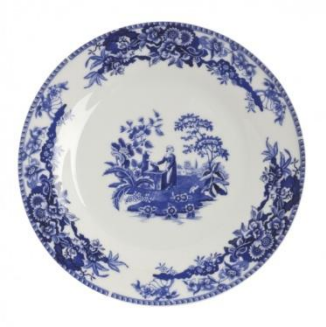
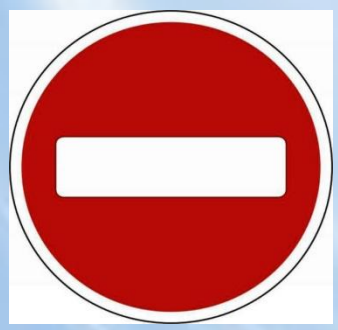

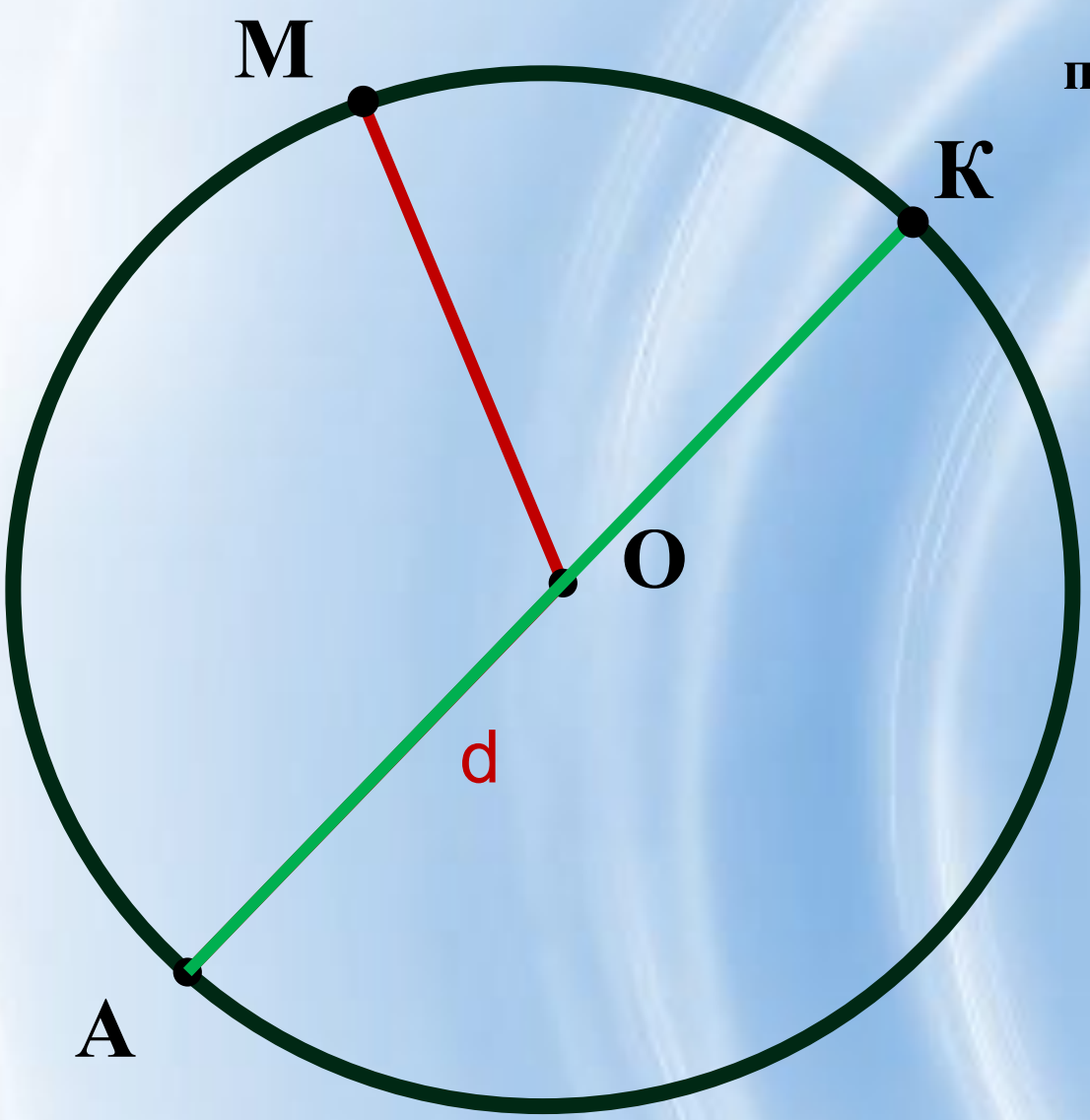

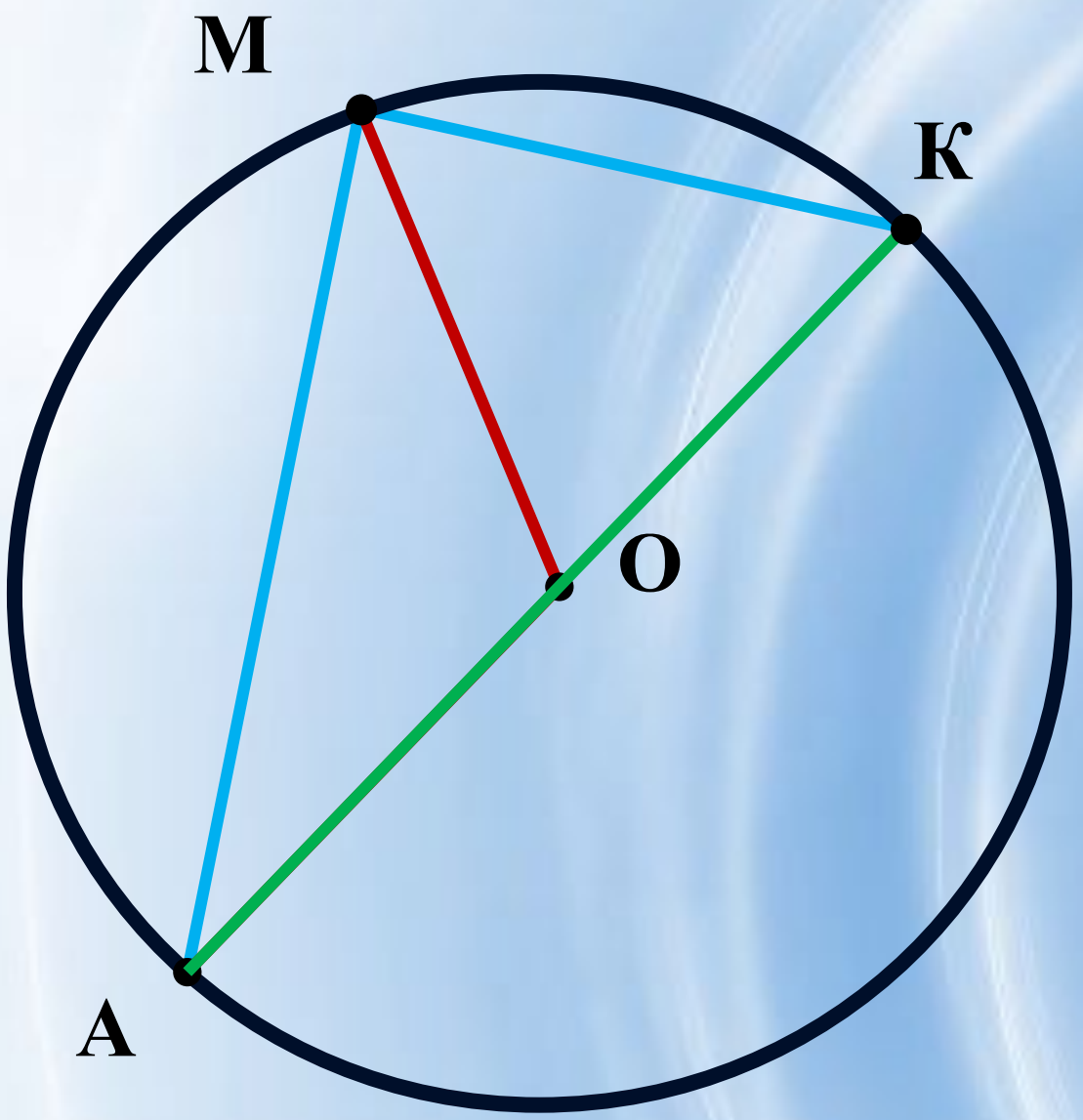

Продлите отрезок АО до пересечения с окружностью.

Обозначьте точку пересечения буквой К.

Отрезок АК – называется диаметром окружности.

Диаметр обозначается латинской буквой d.

Диаметр окружности – это отрезок, соединяющий две точки на окружности и проходящий через её центр.

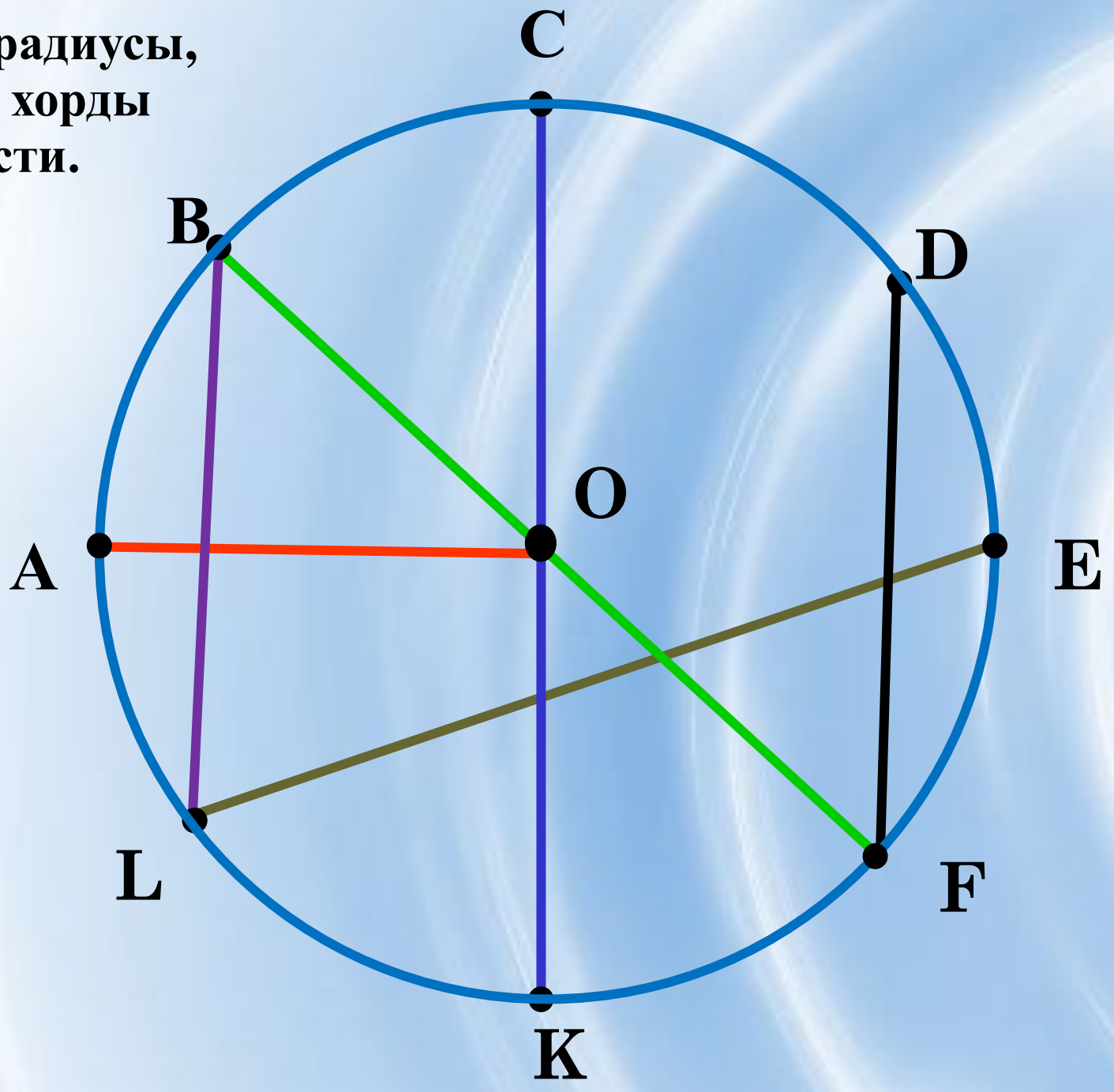

Соедините точки М и К, А и М.

Отрезки МК и АМ называются хордами окружности.

Хорда – это отрезок, соединяющий две точки на окружности.

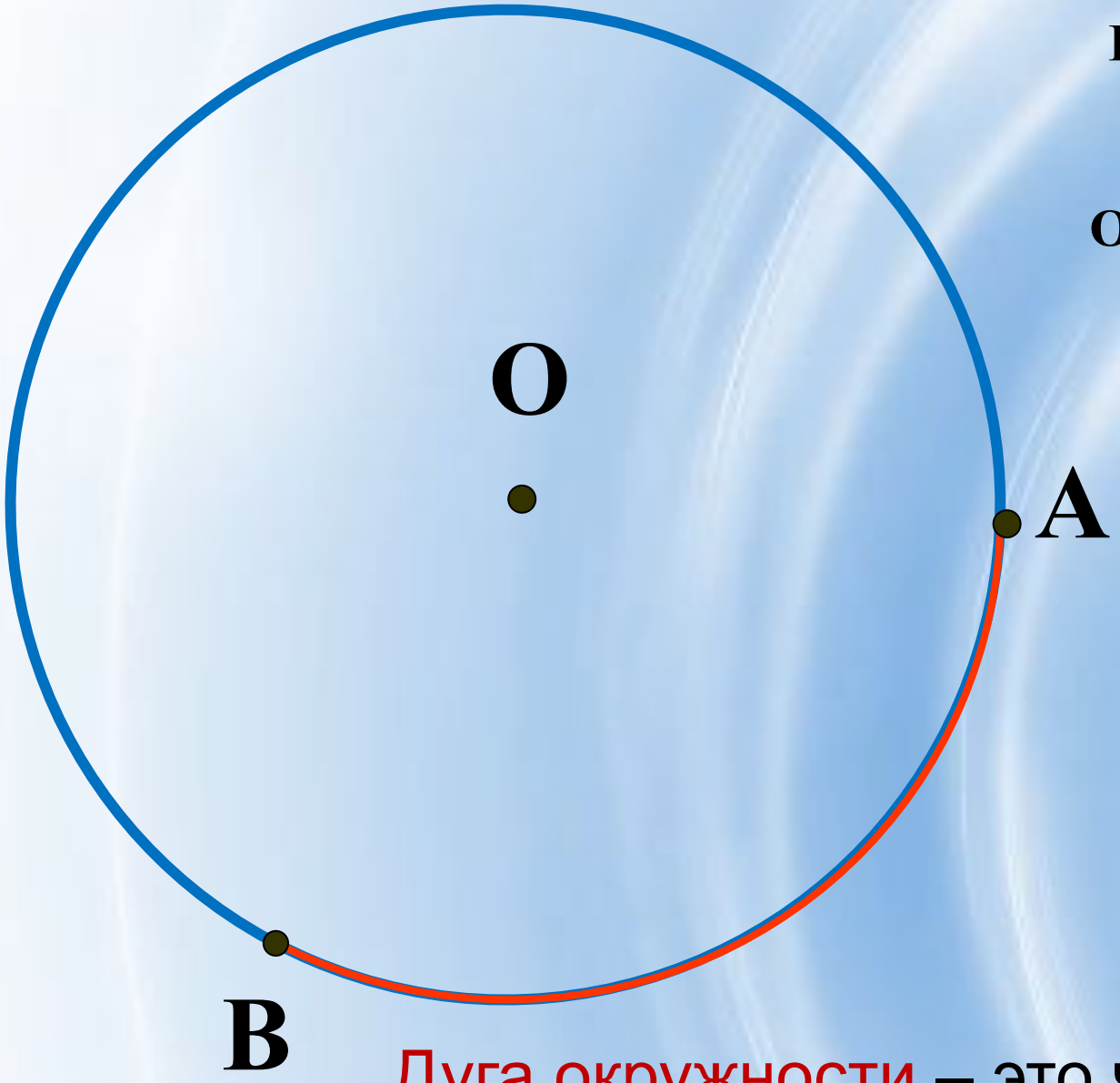

Назовите все радиусы, диаметры и хорды окружности.

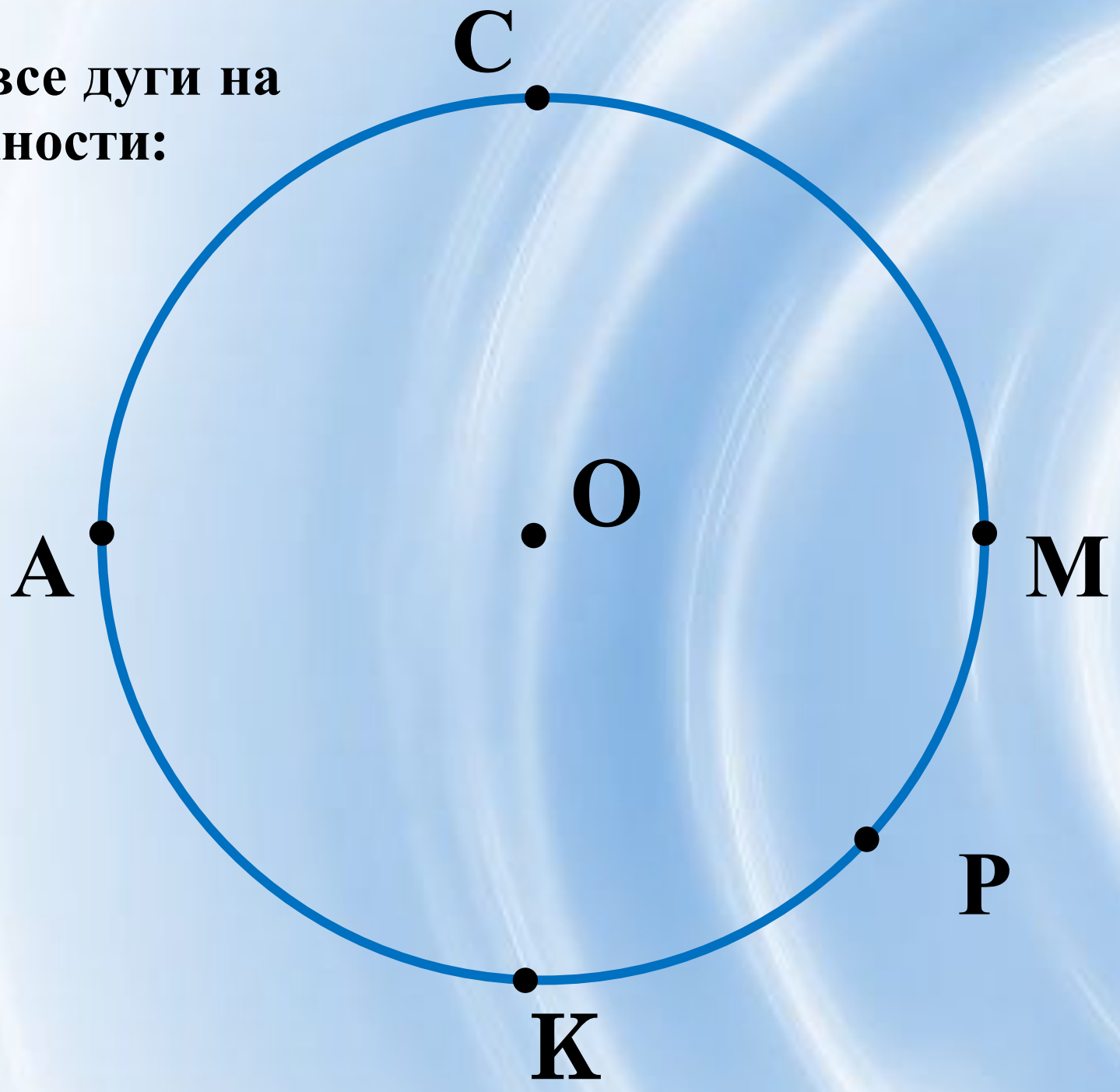

Нарисуйте окружность с центром в точке О.

Отметьте на окружности две точки А и В.

Точки А и В разделили окружность на две части, которые называются дугами окружности.

Дуга окружности – это часть окружности между точками А и В.

Назовите все дуги на окружности:

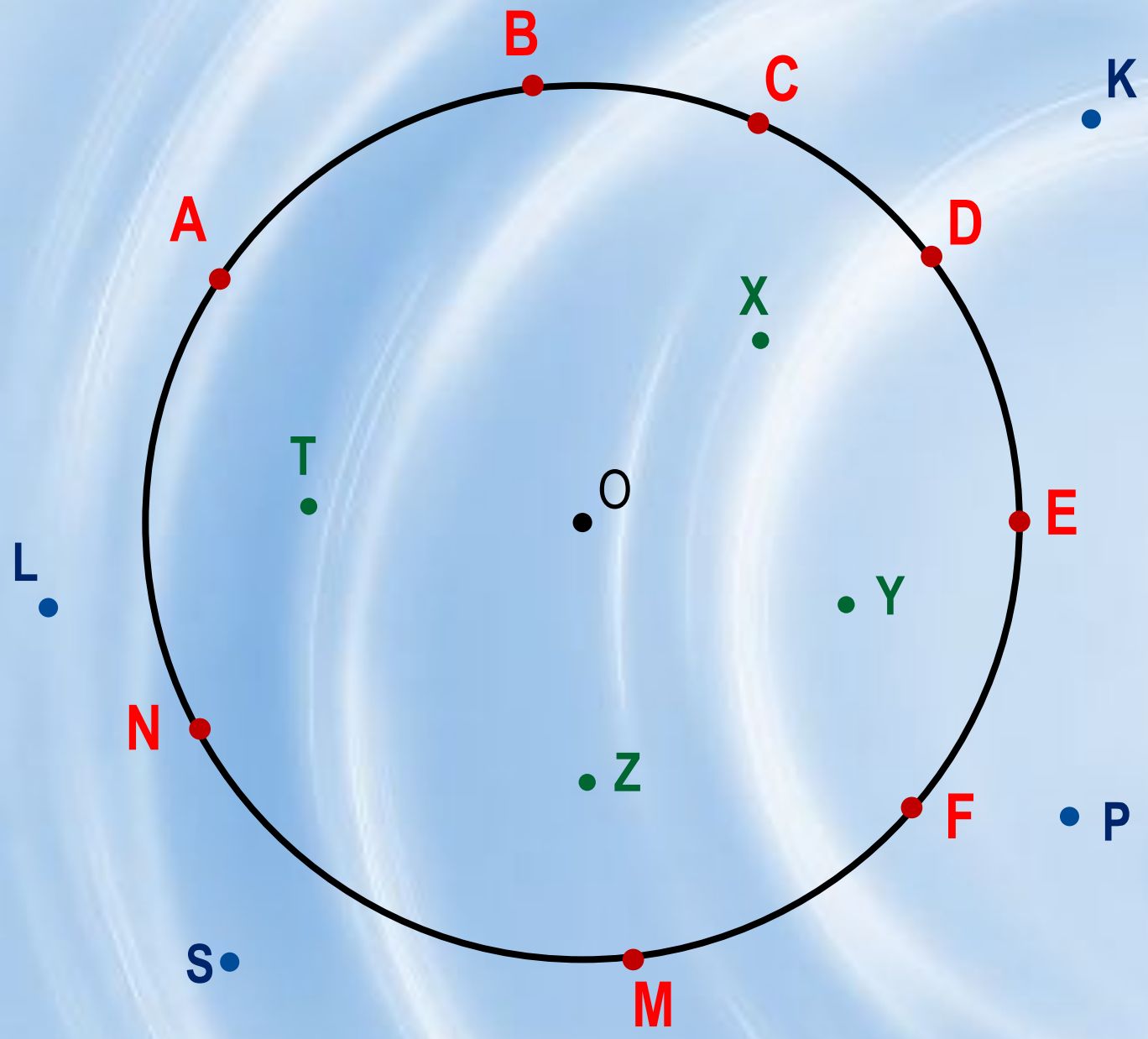

Назовите точки,
лежащие на окружности.

Назовите точки,
не лежащие на окружности.

Назовите точки,
лежащие на круге.

Тест

Вариант 1

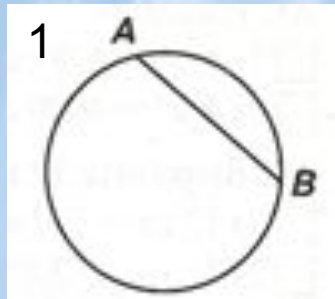

А1. Как называется отрезок АВ на чертеже №1?

1) диаметр окружности
2) радиус окружности
3) хорда окружности

А2. Выберите верное продолжение высказывания:

Радиус окружности – это отрезок, который…

1) соединяет две любые точки окружности
2) соединяет центр окружности с любой точкой окружности
3) соединяет две точки окружности и проходит через центр окружности

А3. Может ли окружность имеет два диаметра разной длины?

1) может
2) не может
3) затрудняют ответить

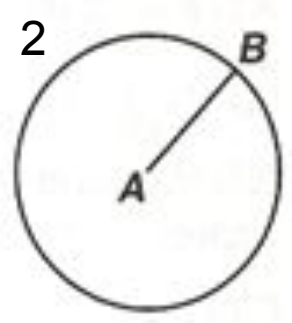

Вариант 2

А1. Как называется отрезок АВ на чертеже №2?

1) хорда окружности
2) диаметр окружности
3) радиус окружности

А2. Выберите верное предложение высказывания:

Диаметр окружности – это отрезок, который…

1) соединяет две любые точки окружности
2) соединяет центр окружности с любой точкой окружности
3) соединяет две точки окружности и проходит через центр окружности

А3. Может ли окружность иметь два радиуса разной длины?

1) может
2) не может
3) затрудняюсь ответить

Молодцы!