ОБЛИК ЗЕМНОГО ШАРА

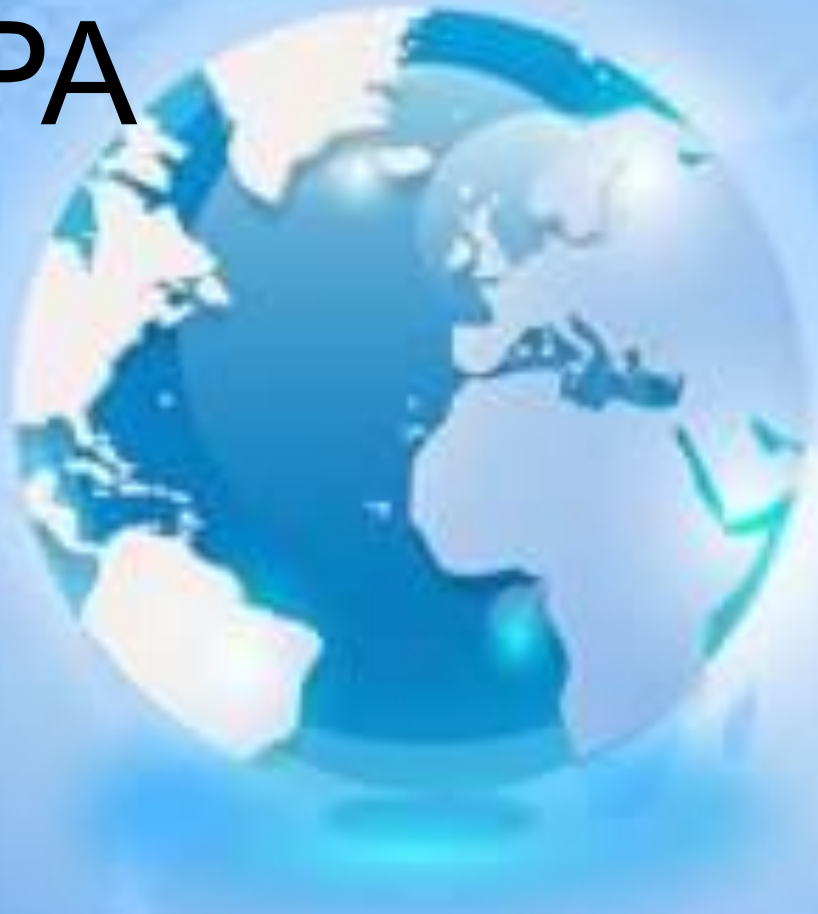

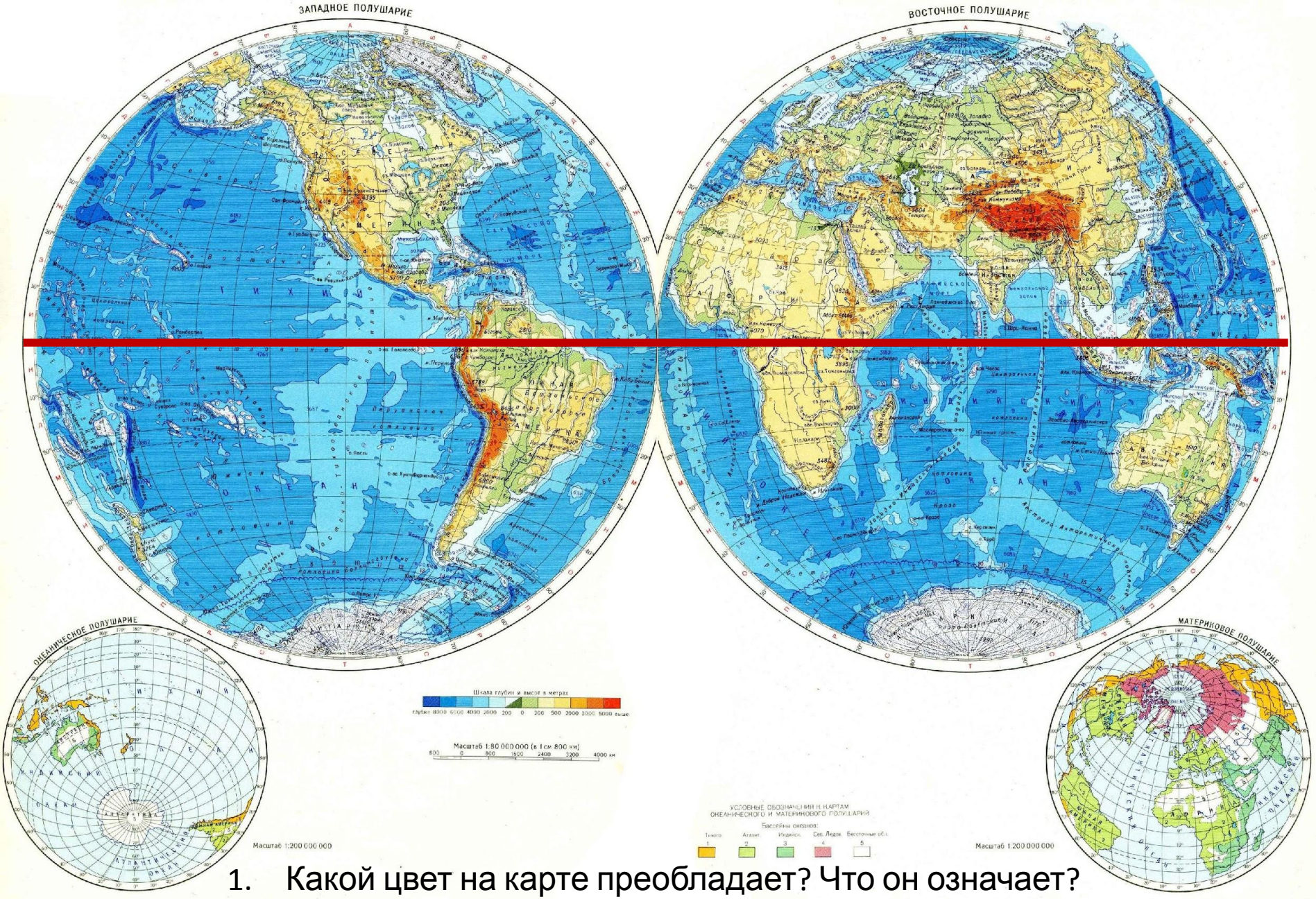

1. Какой цвет на карте преобладает? Что он означает?
2. В каком полушарии суша занимает больше пространства?

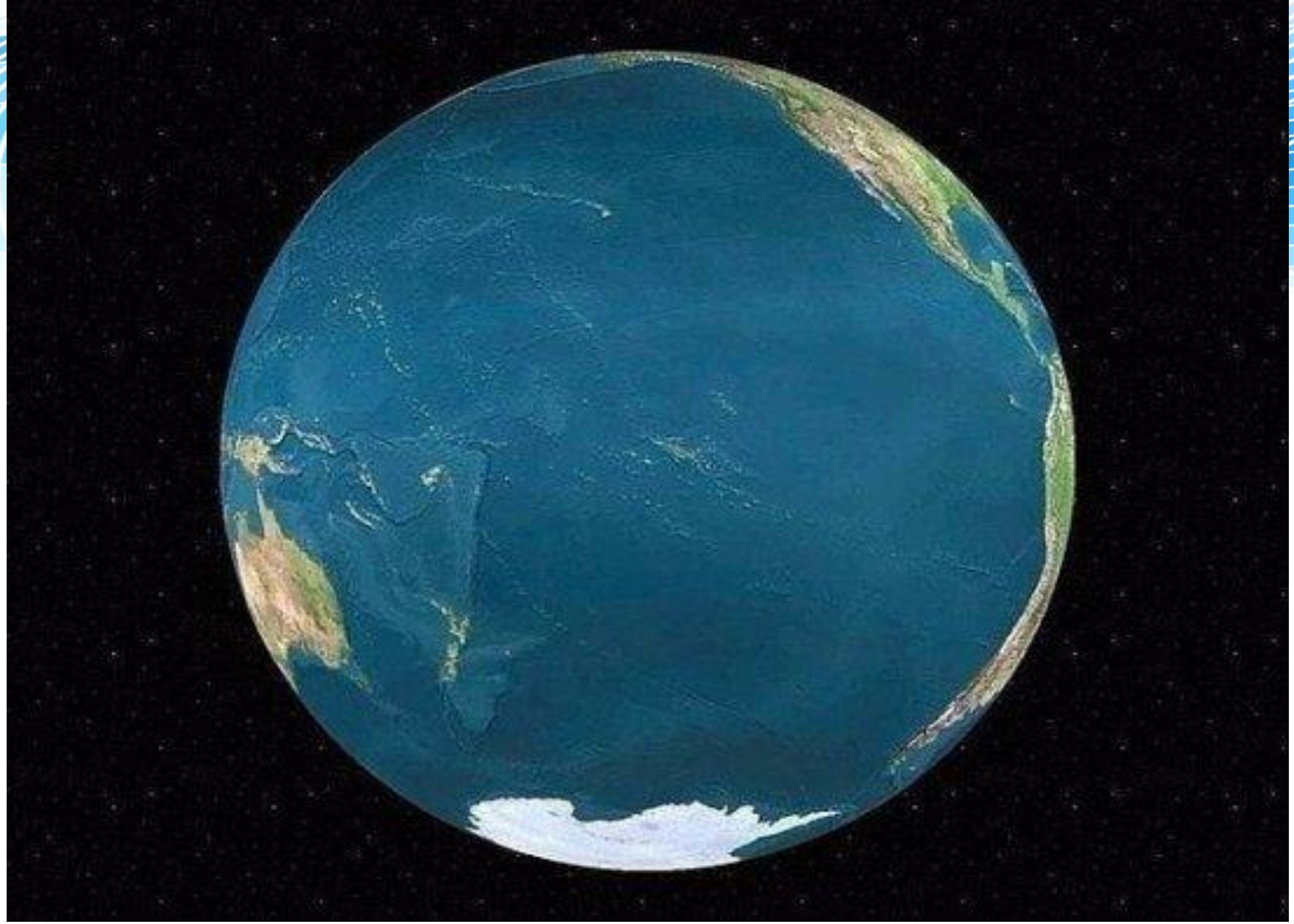

Какой океан показан на снимке?

Используя учебник с.37 Дайте определение

- Материк –
- Полуостров-
- Остров-
- Архипелаг-

Самые крупные полуострова мира (найдите и покажите на карте)

Название полуострова	**материк**
Аравийский	Евразия
Индокитай	Евразия
Индостан	Евразия
Лабрадор	Северная Америка
Скандинавский	Евразия
Сомали	Африка
Пиренейский	Евразия
Малая Азия	Евразия
Балканский	Евразия
Таймыр	Евразия

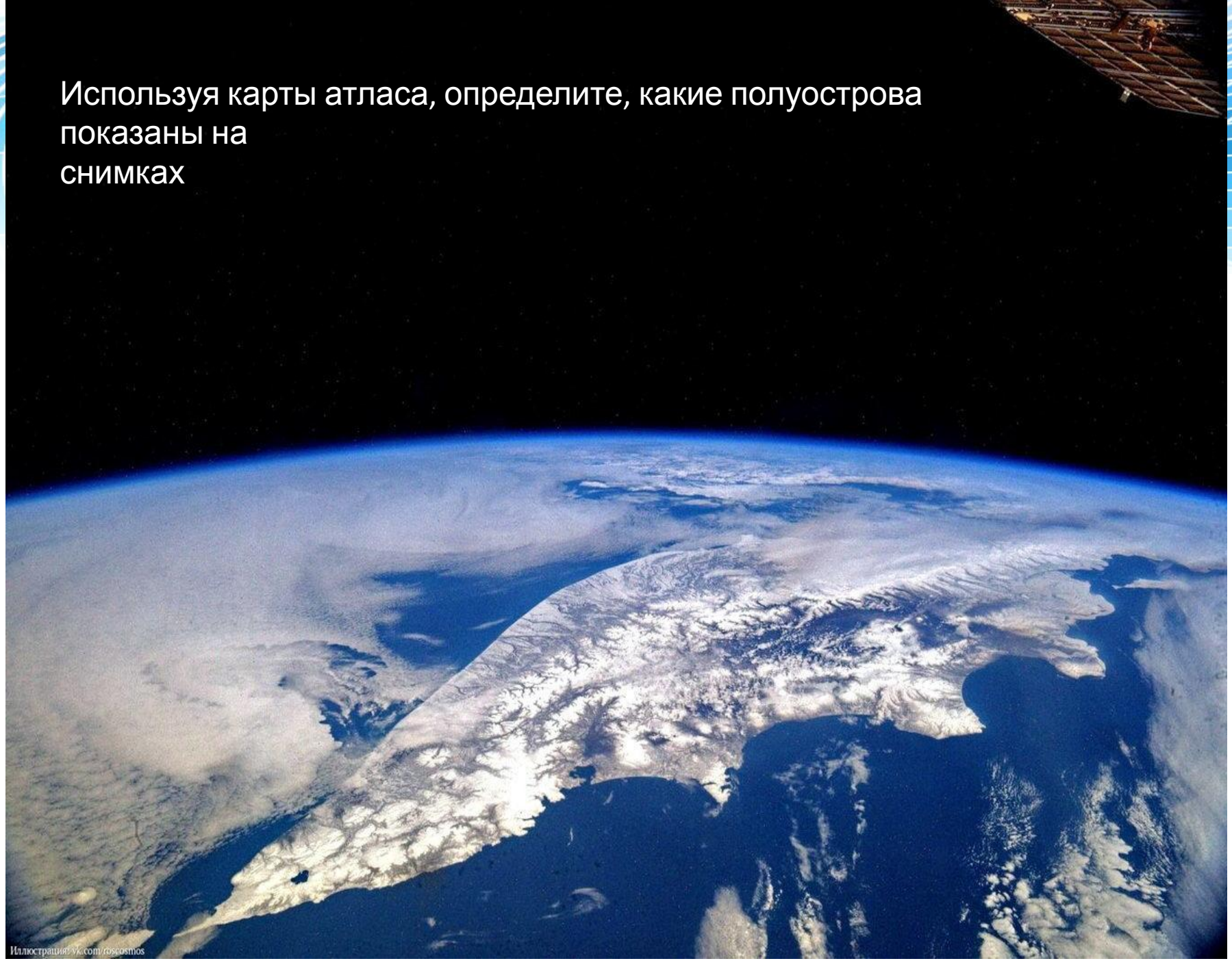

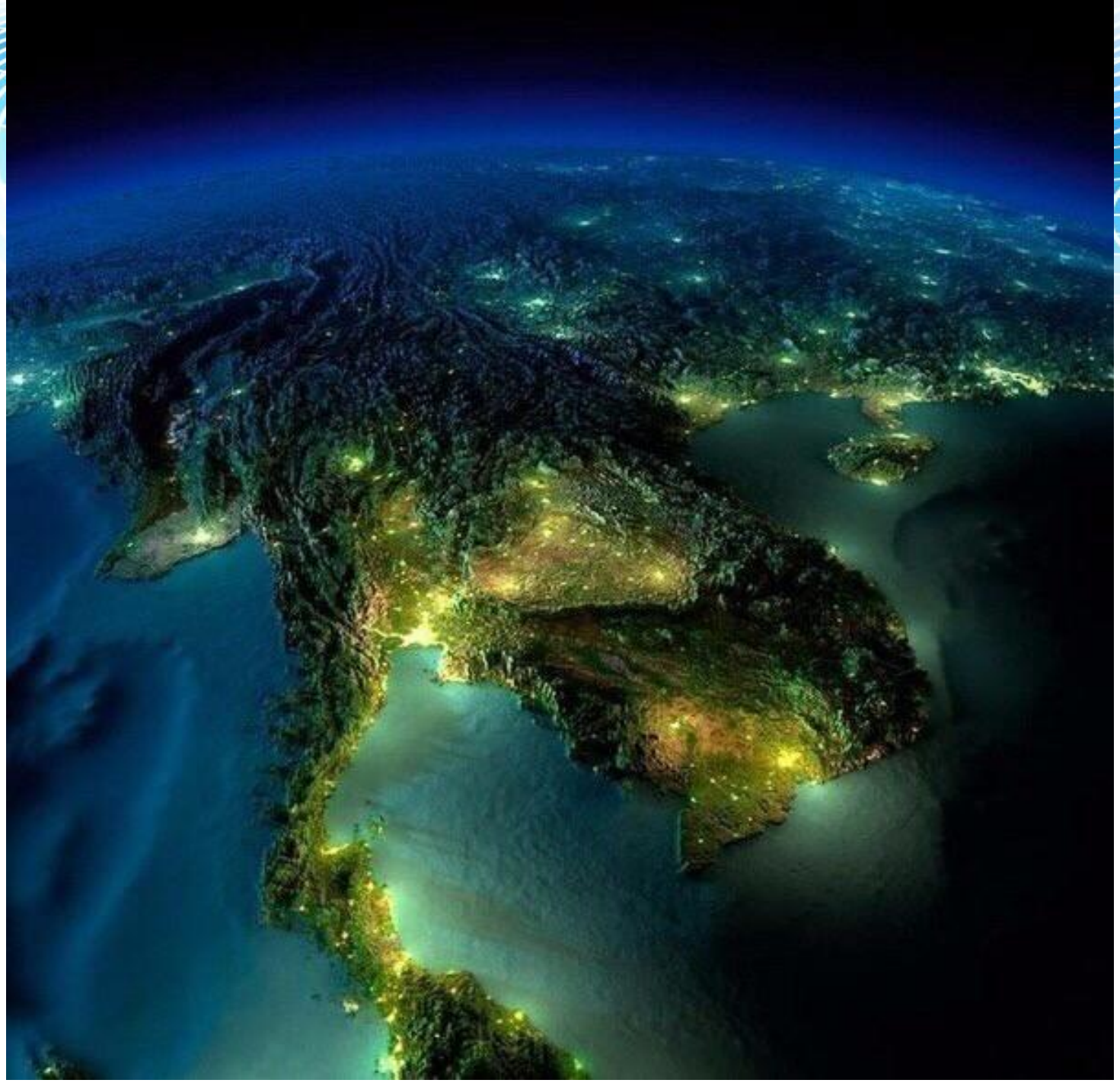

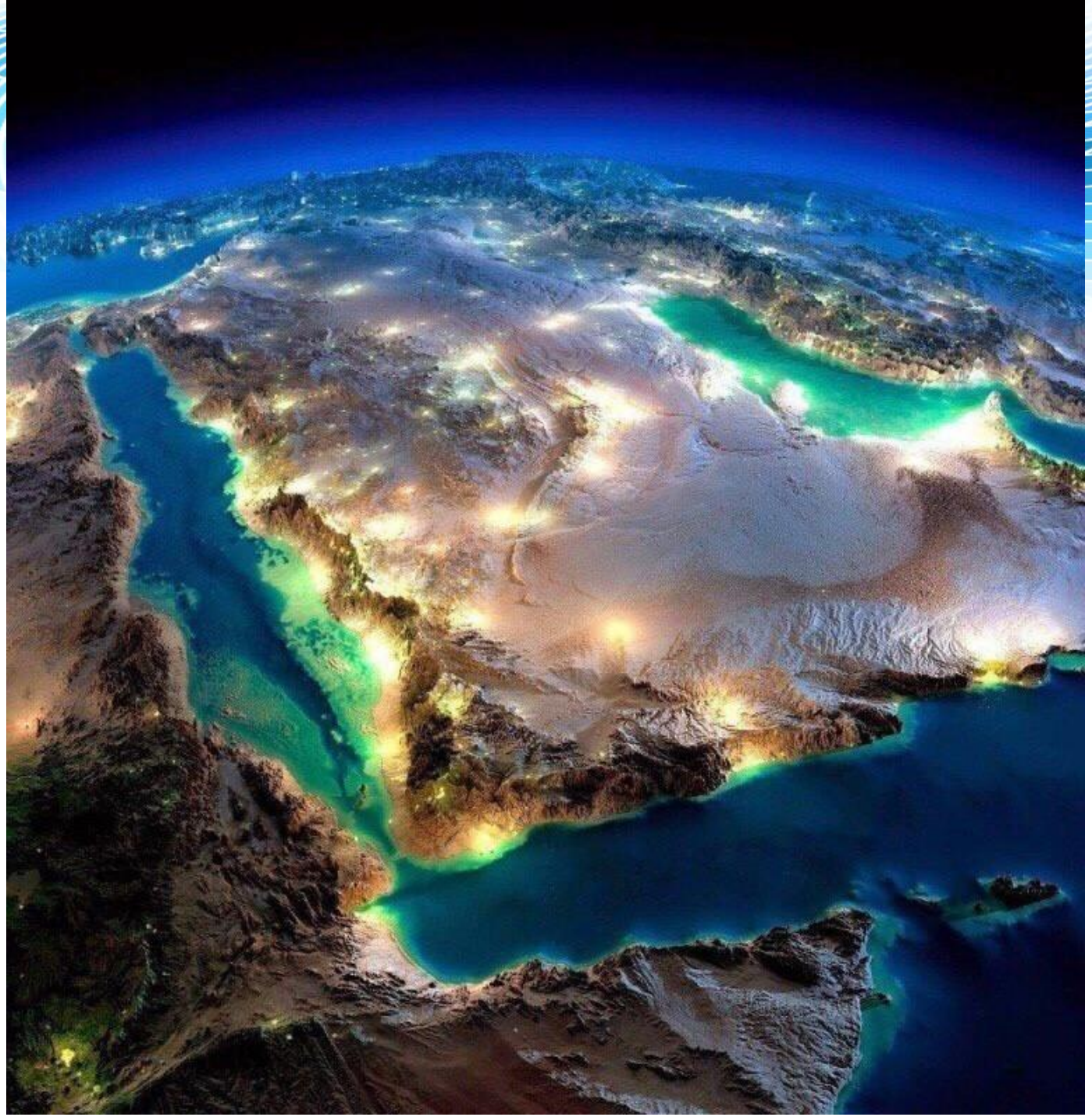

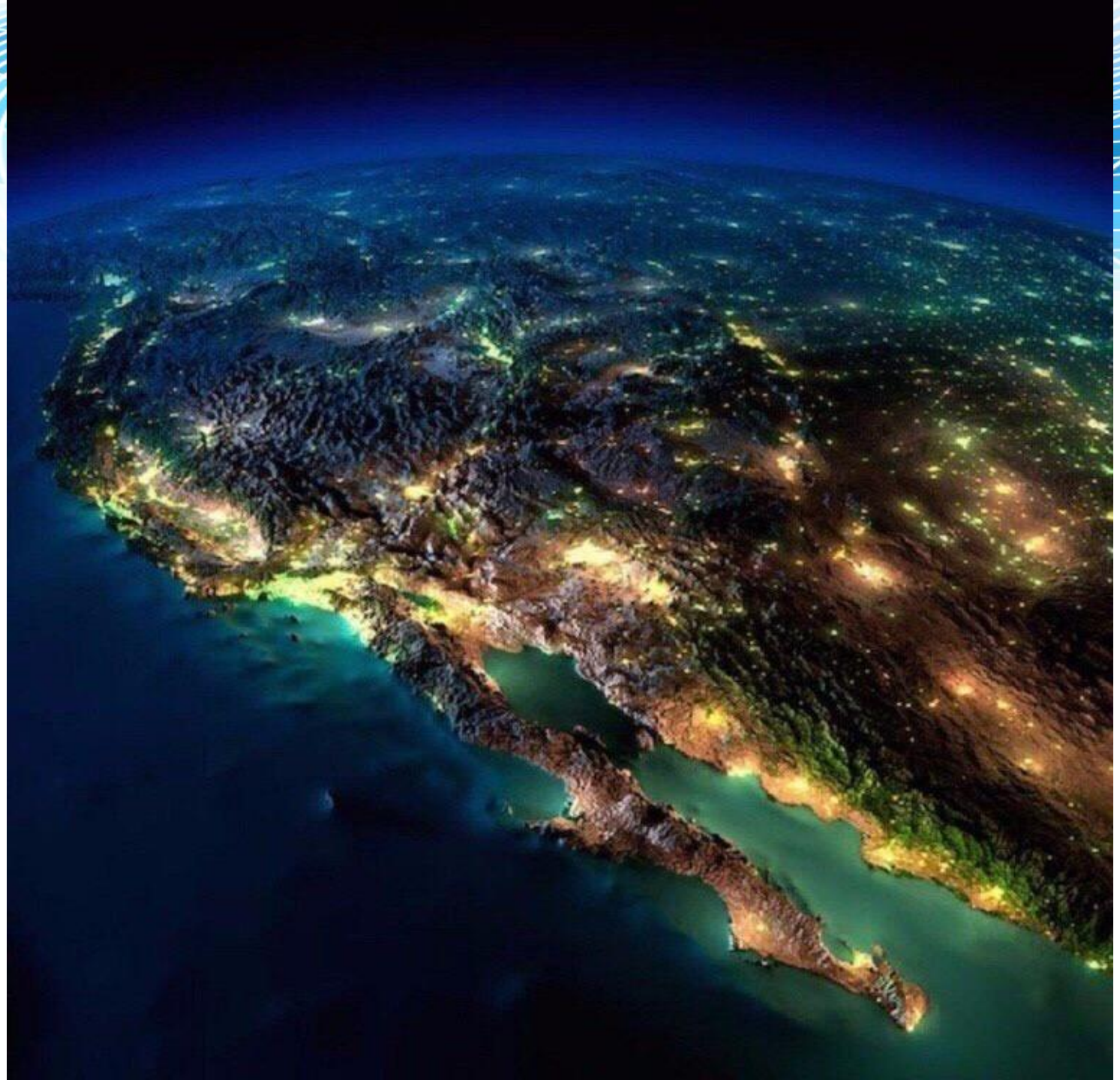

Используя карты атласа, определите, какие полуострова показаны на
снимках

Самые крупные острова в мире

- **острова Площадь,**
- Гренландия
- Новая Гвинея
- Калимантан
- Мадагаскар
- Баффинова Земля
- Суматра
- Новая Зеландия
- Хонсю
- Великобритания
- Виктория

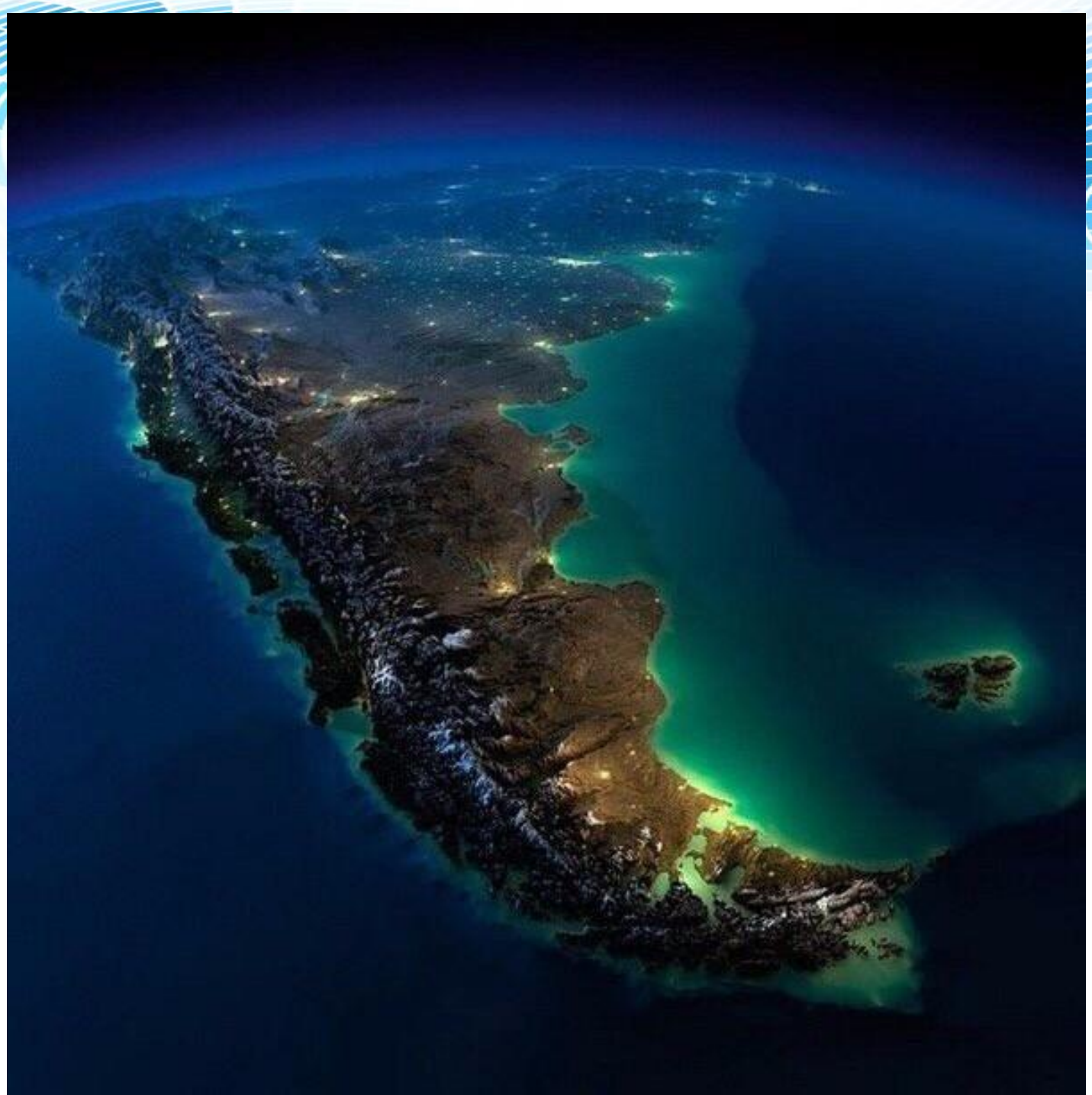

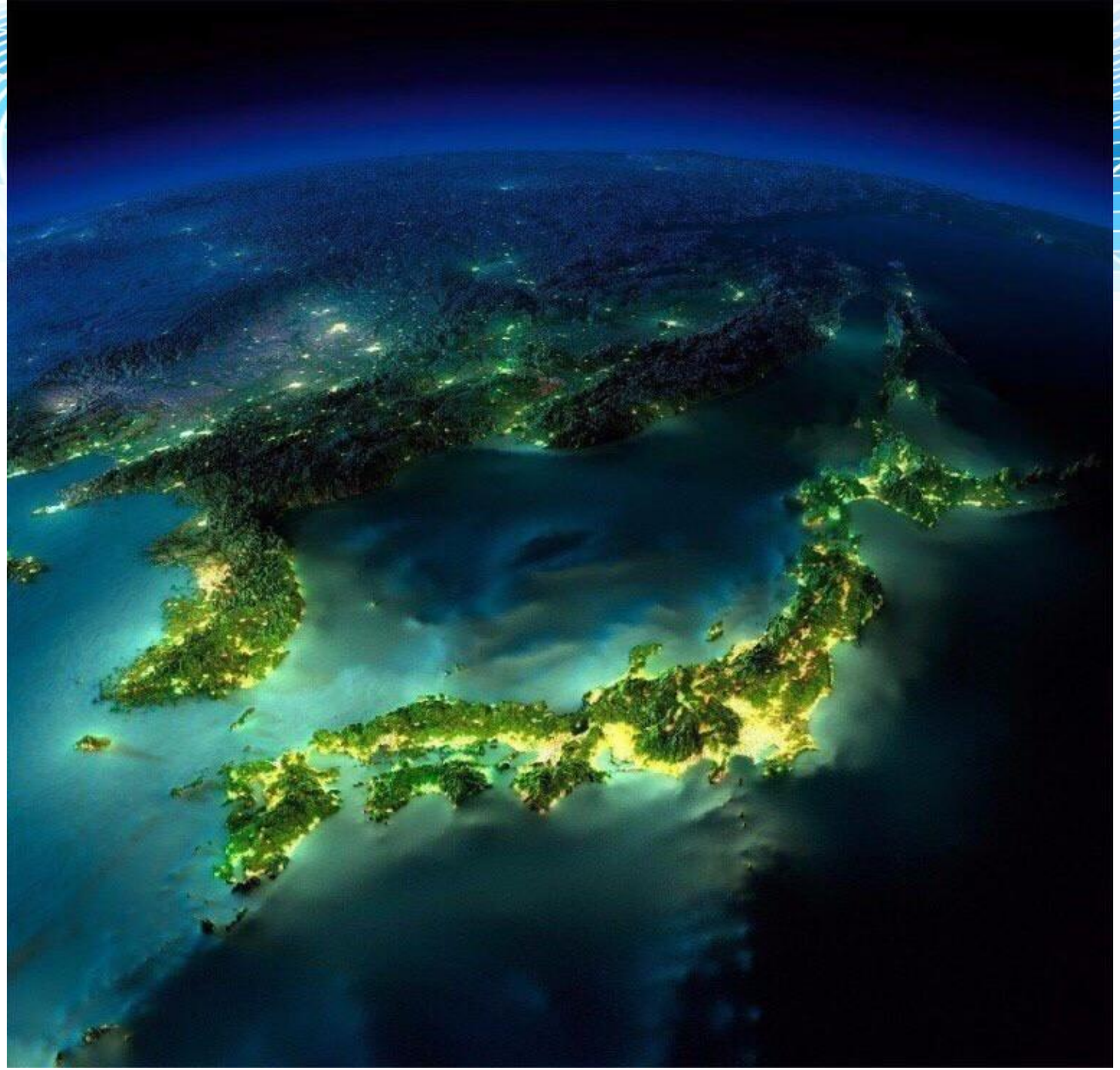

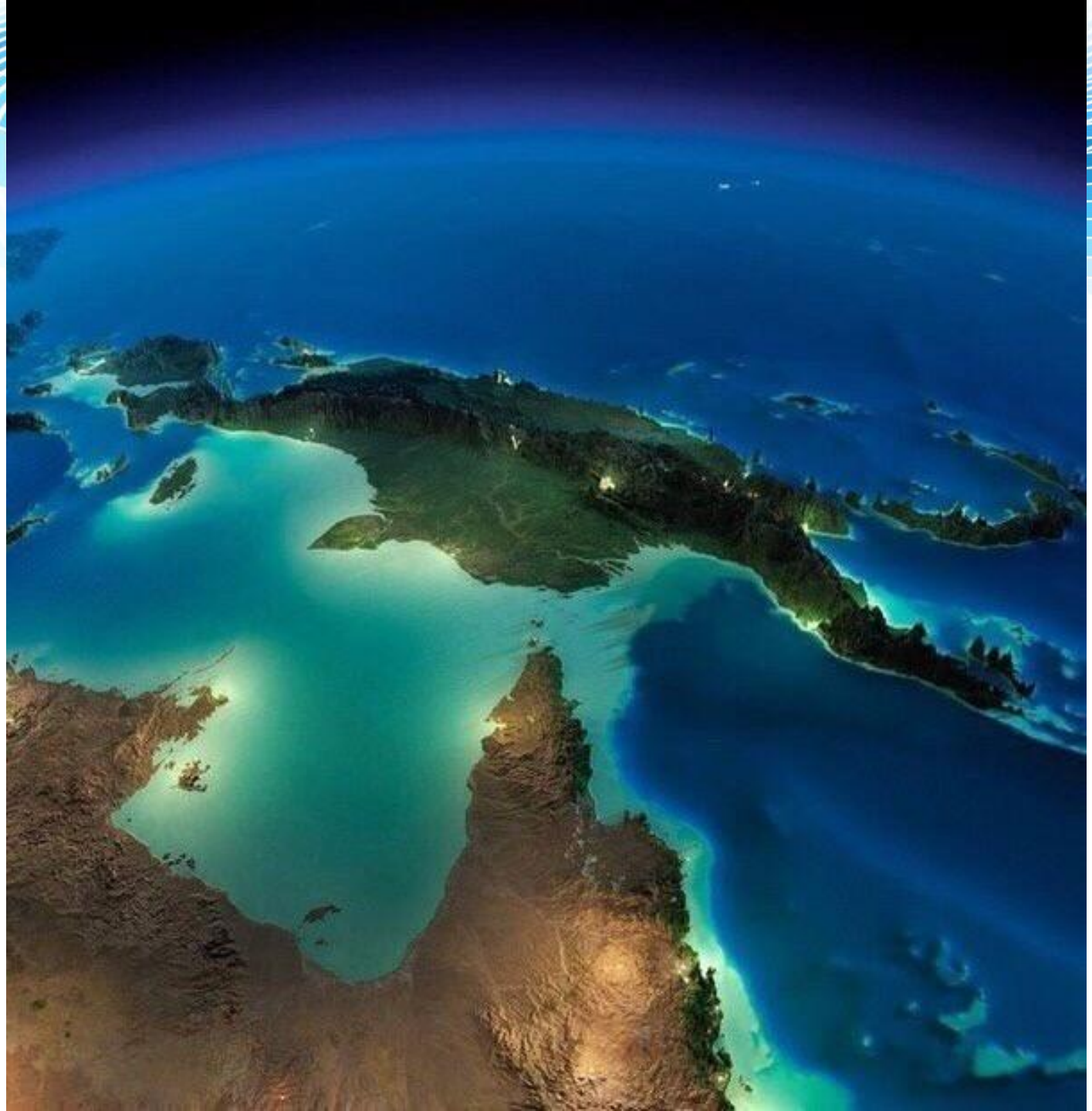

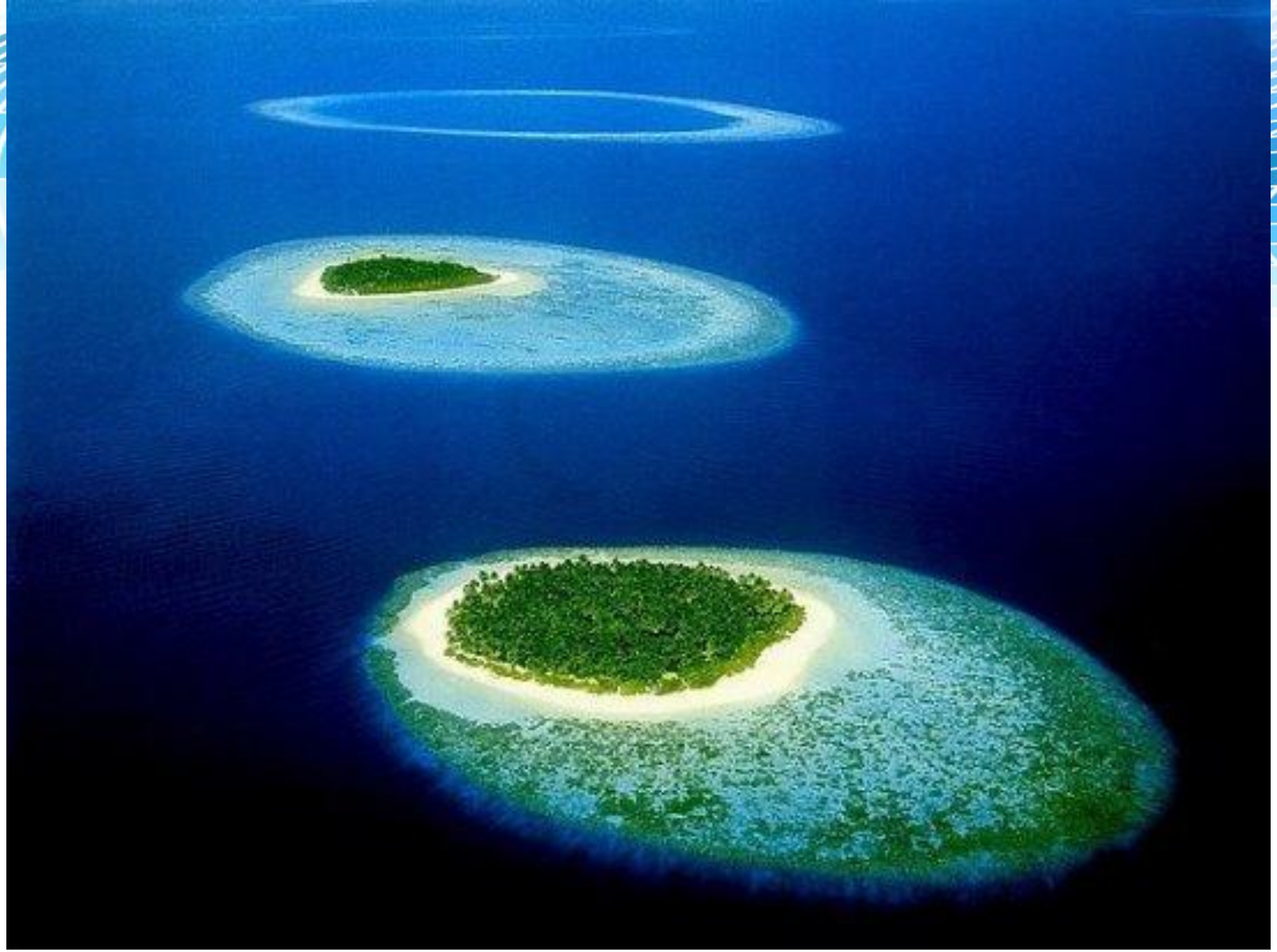

- АТОЛЛЫ

- Домашнее задание

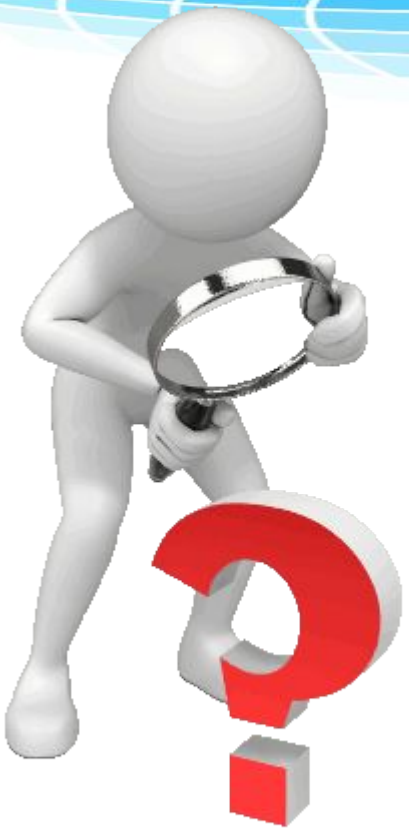

Параграф 6, вопросы и задание на с.38,