УСТНЫЙ СЧЕТ

к учебнику «Математика» часть 1.
Автор учебника Л.Г. Петерсон

1 класс

Урок № 24.

«Число 4. Цифра 4. Состав числа 4. Сложение и вычитание в пределах 4. Четырехугольник».

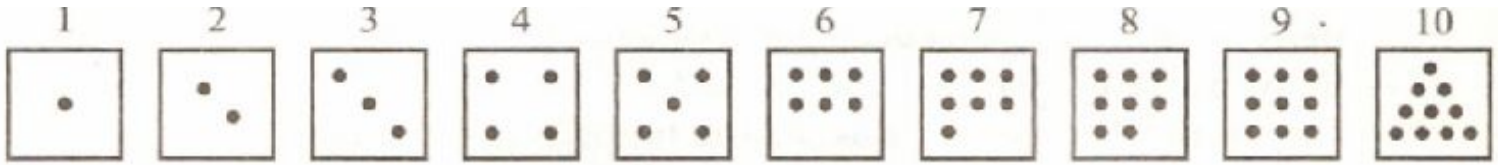

- **Какое число в натуральном ряду стоит на пятом месте? На седьмом? На девятом?**
- **Назови соседей числа 3? 5? 8?**
- **Какое число стоит после 6? После 9?**
- **Какое число стоит перед числом 4?**
- **Какое число стоит между пятью и восемью, но не семь?**
- **Назови число больше, чем 6 и меньше, чем 8.**
- **Назови числа меньшие, чем 4.**
- **Запомни последовательность чисел в натуральном ряду чисел.**

Соедини рисунки с числами и домино.

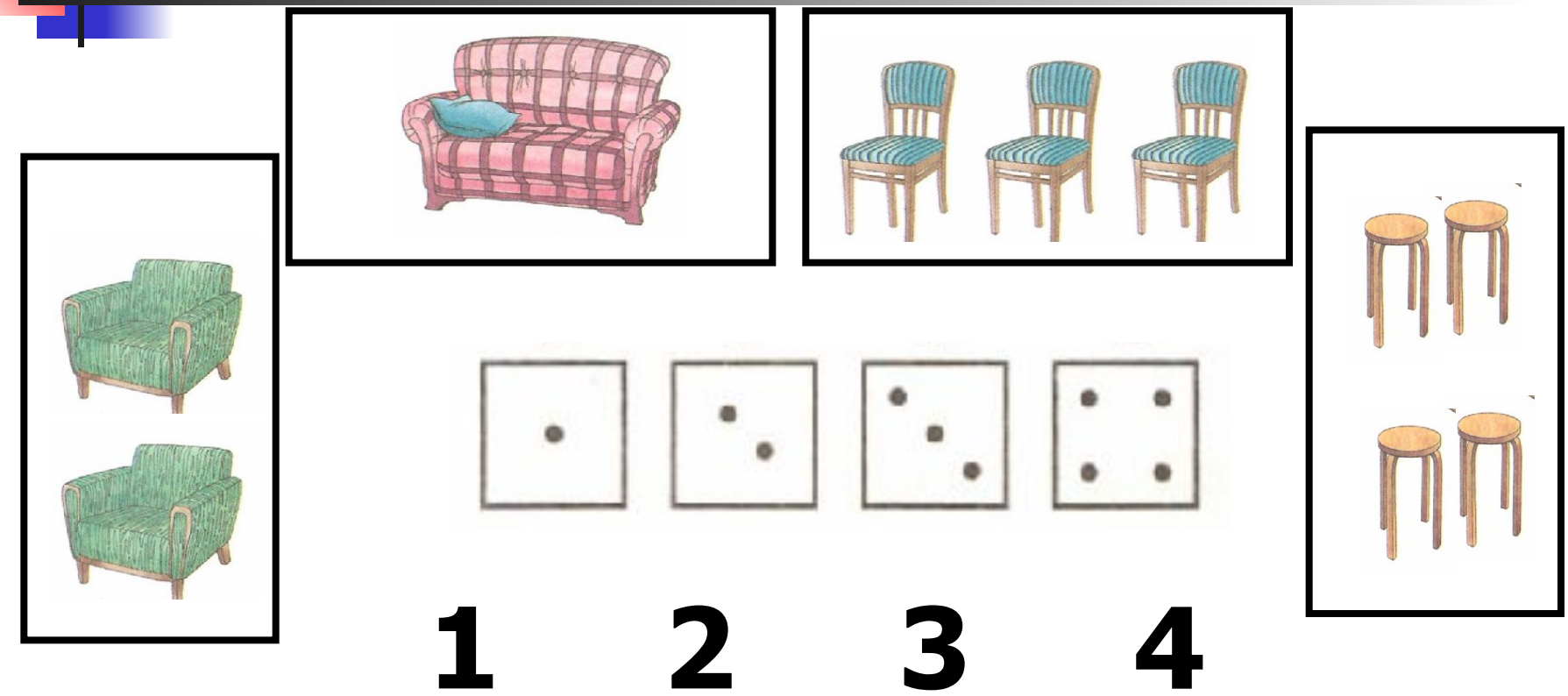

Назови геометрические фигуры, которые не использовались при изображении собаки.

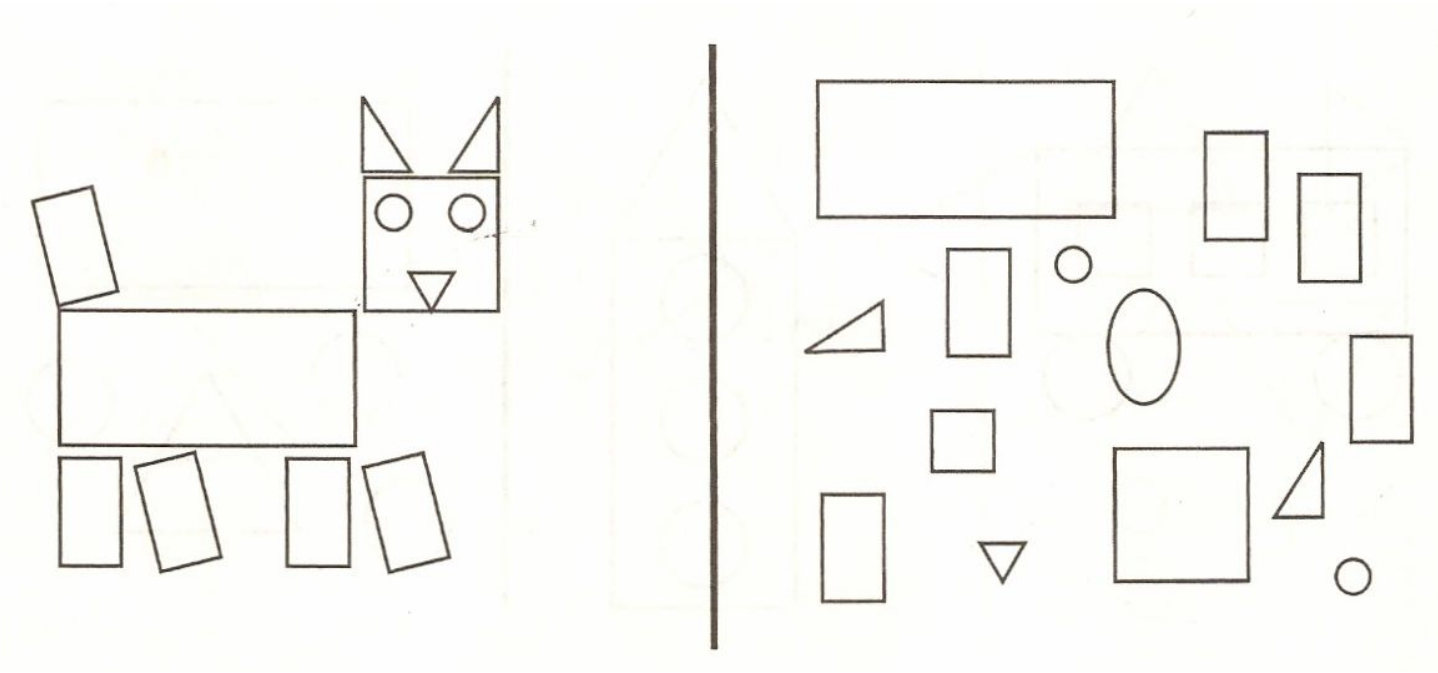

Назови номера четырехугольников.

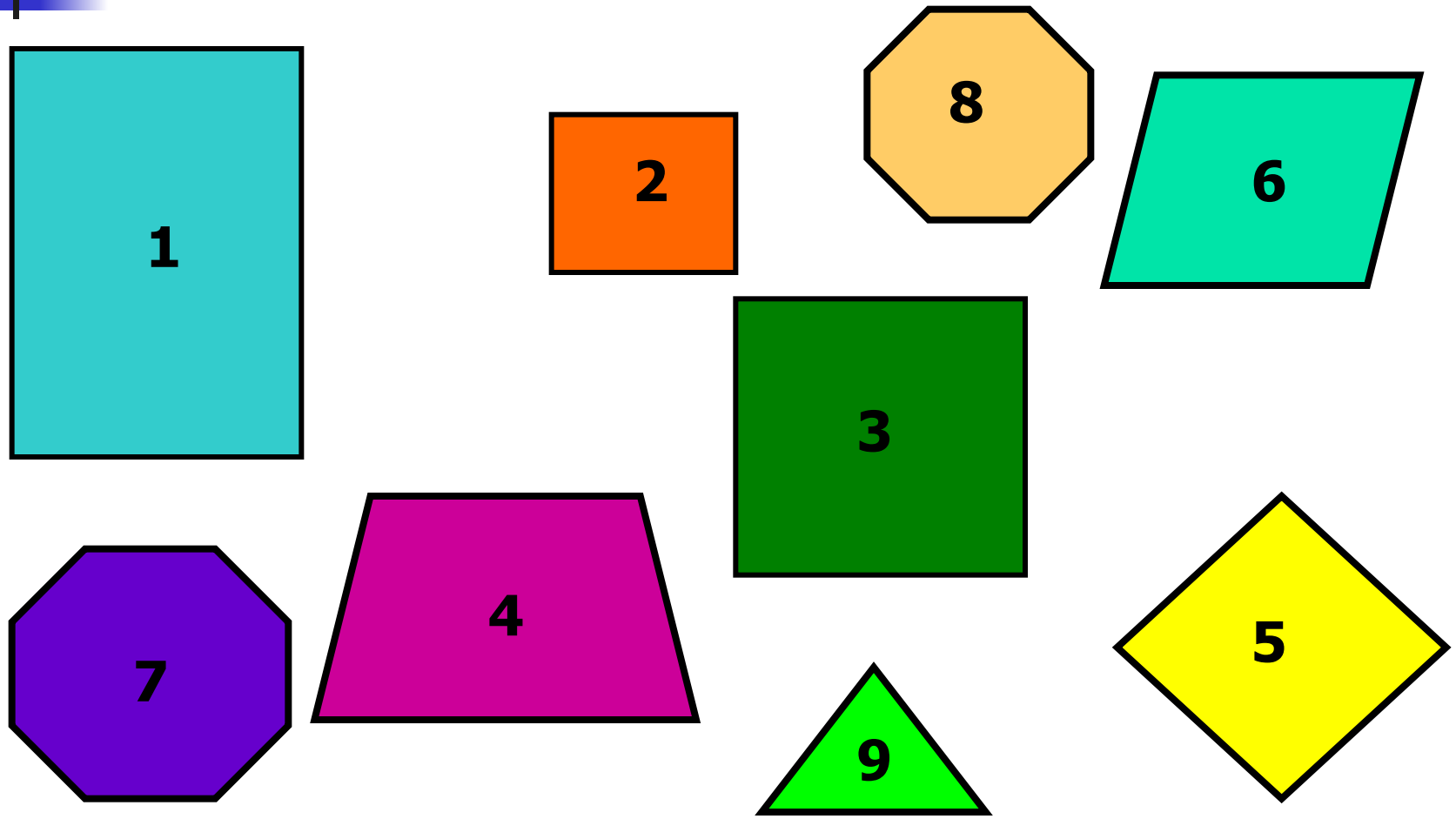

Продолжи ряд, используя закономерность.

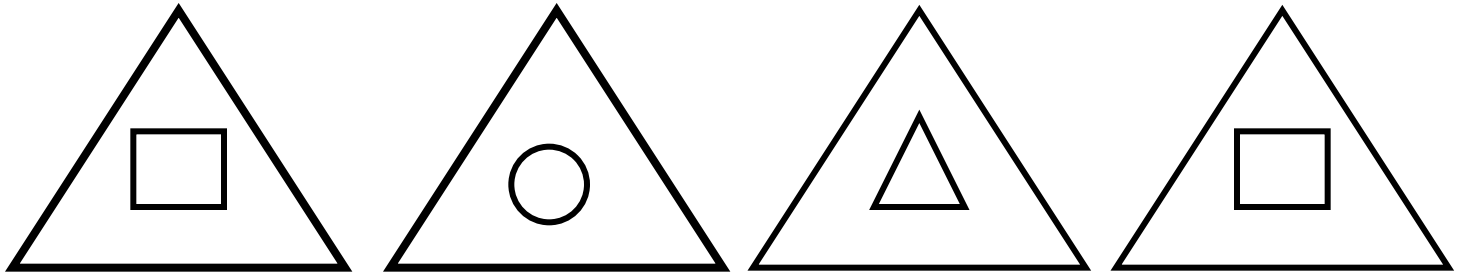

Дорисуй недостающую фигуру.

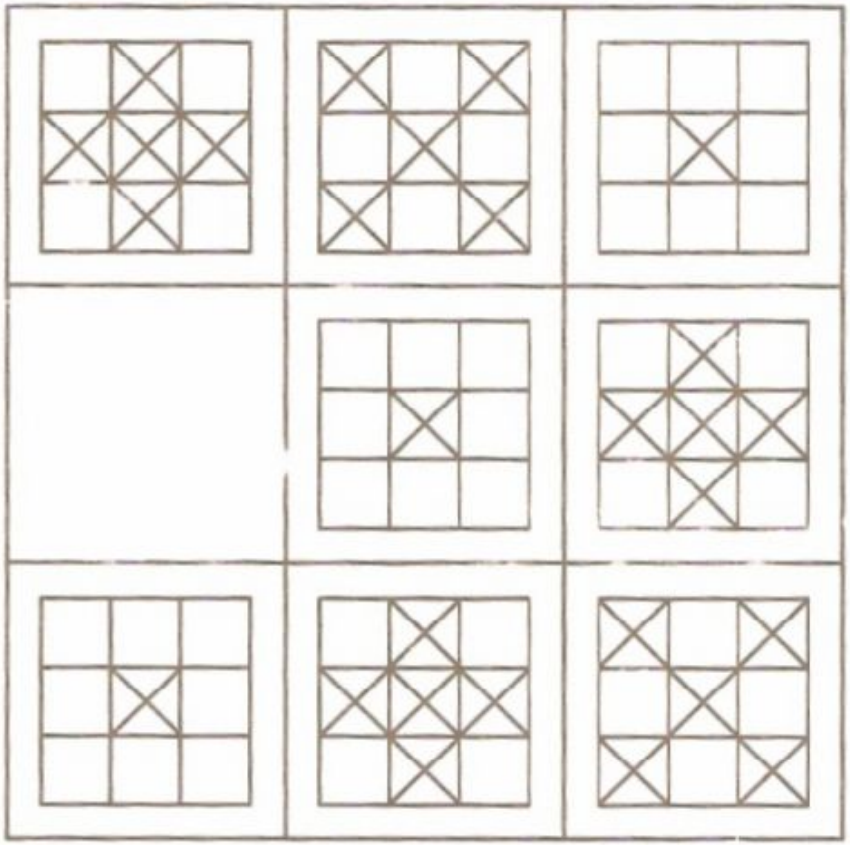

Подбери заплатку к коврику.

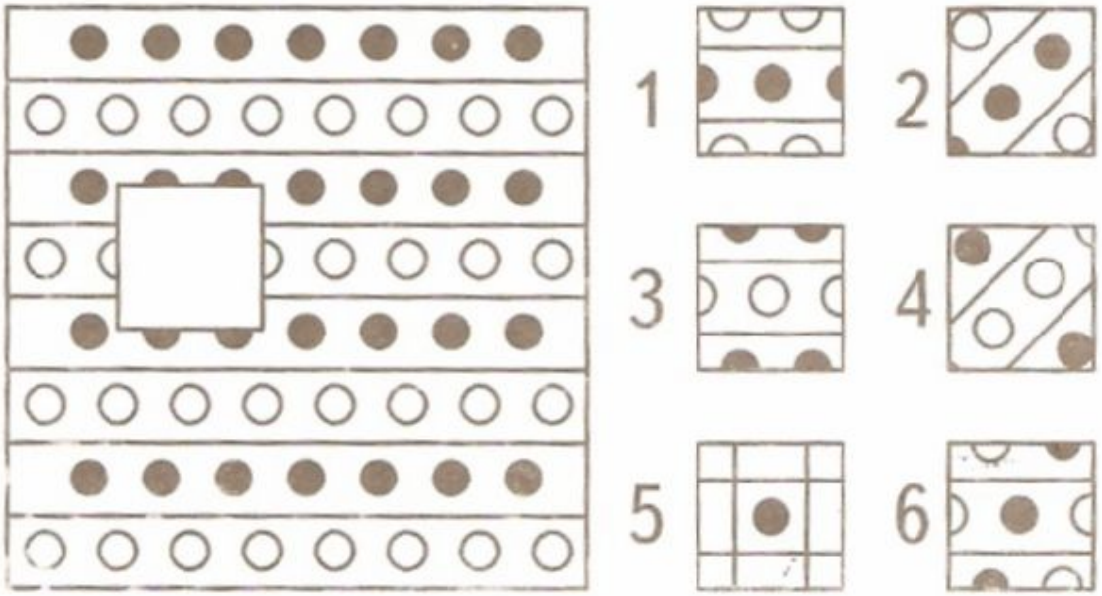

Реши задачу.

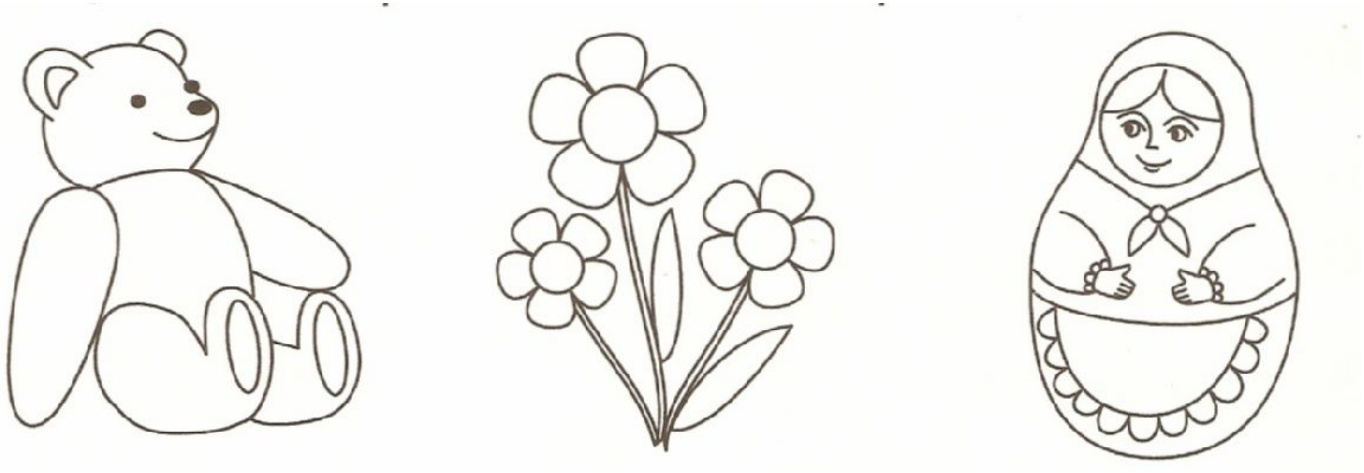

Катя, Лена и Оля нарисовали мишку, цветок и матрешку. Катя и Оля нарисовали не цветы.

Что нарисовала Лена?

Что должно быть в пустой клеточке?

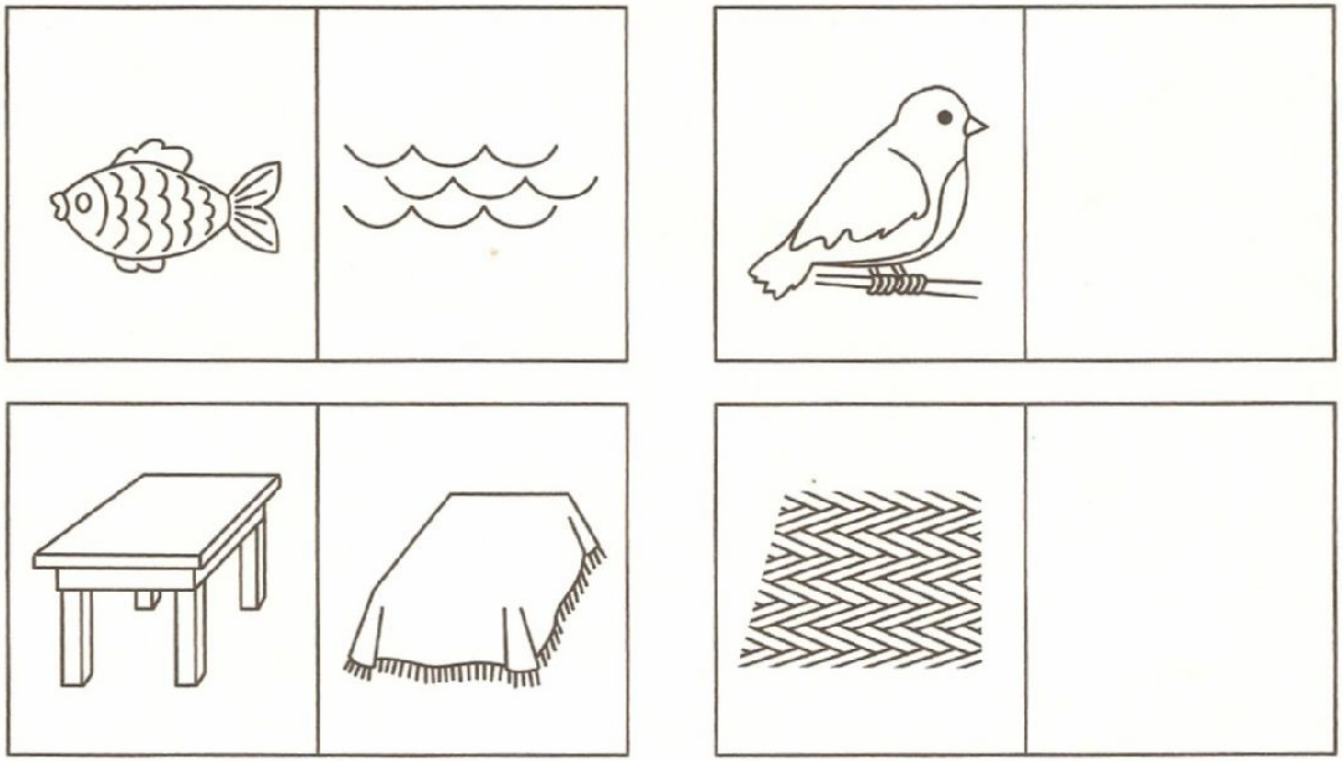

Реши задачу.

На опушке на лесной
Мастерская под сосной.
Но не просто мастерская, а сапожная!
Сын и папа барсуки
Дружно чинят сапоги.
Кто из вас ответить может
Сколько с самого утра
Белых храмовых сапожек
Чинят наши мастера?

Найди в каждом ряду такой же предмет, как первый.

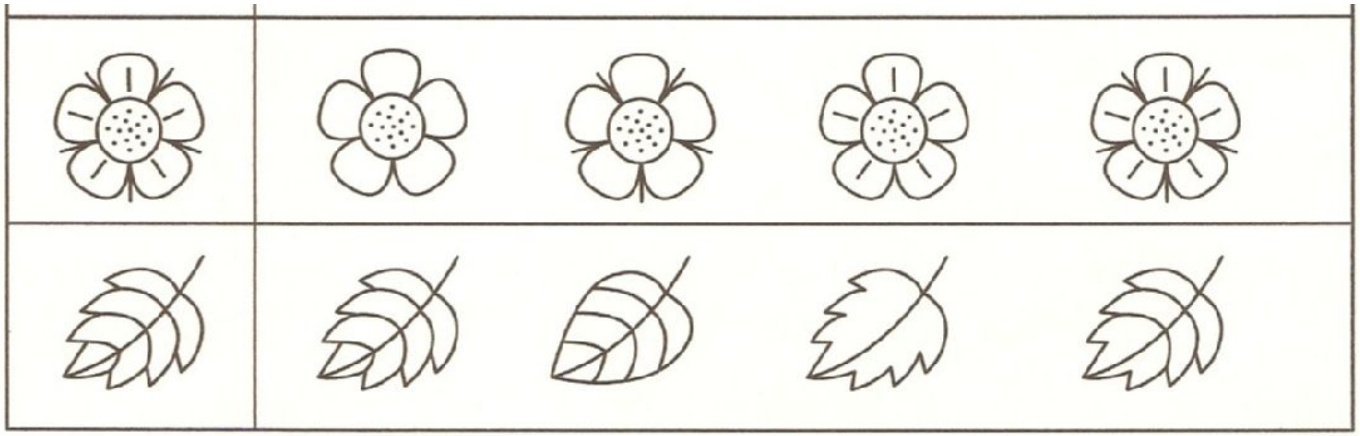