Математика

Сьогодні
22.02.2023

Урок
№ 75

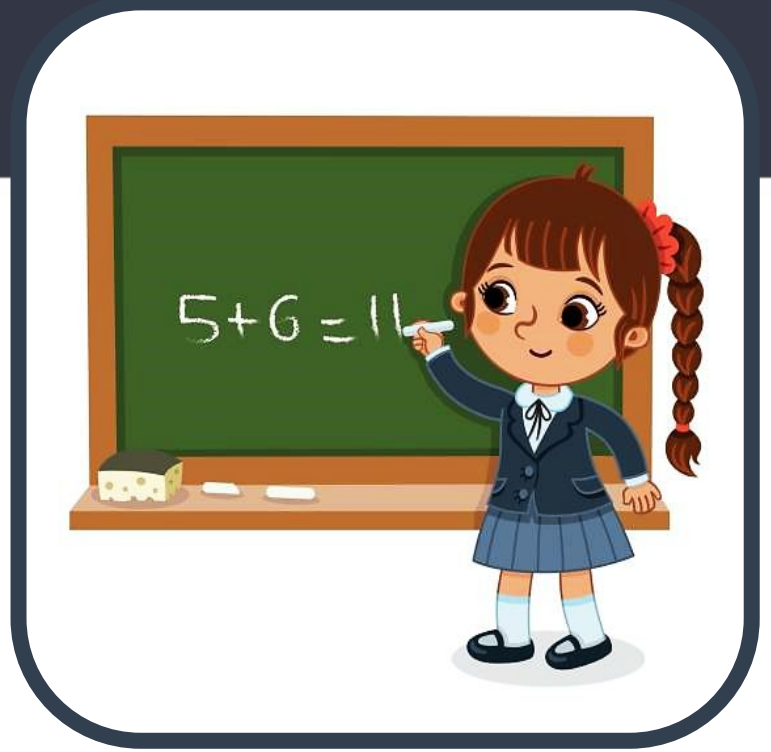

Порівняння чисел. Задачі на зменшення числа на кілька одиниць. Творча робота над задачею.

Сьогодні
22.02.2023

Лічба одиницями від 1 до 20

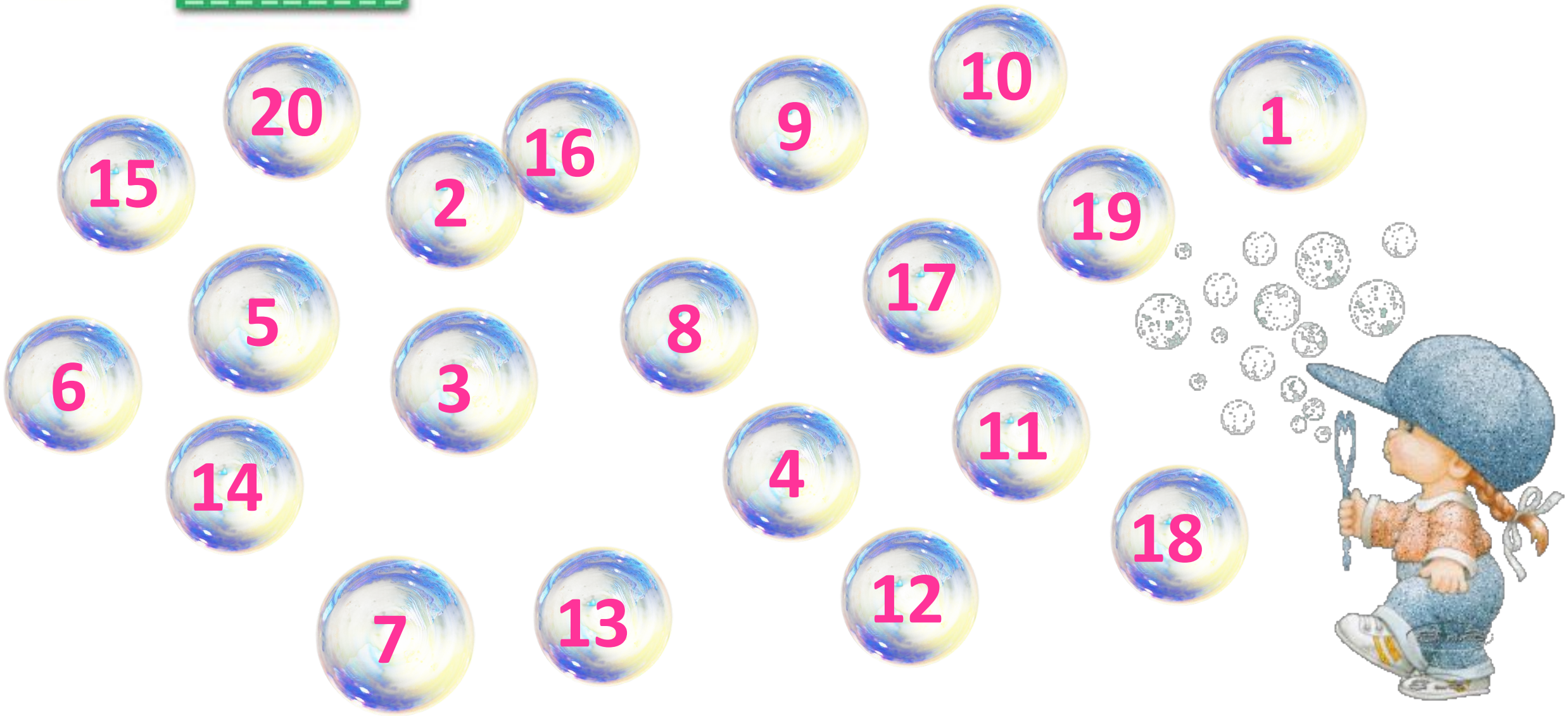

Сьогодні 22.02.2023

Лічба. Гра «Веселі чоловічки»

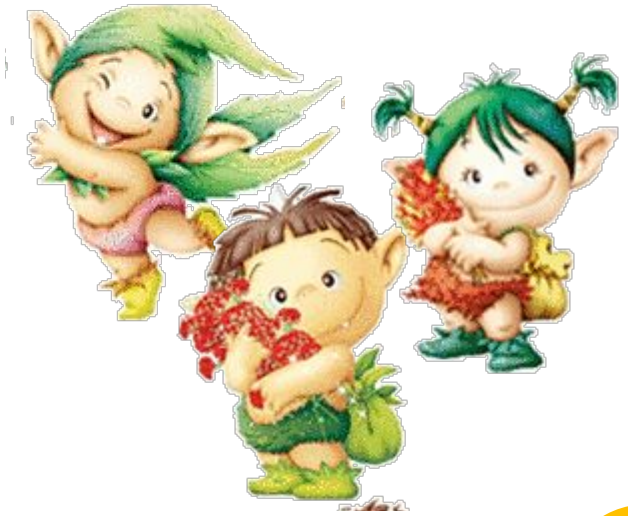

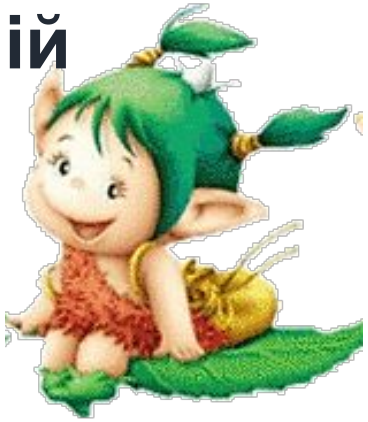

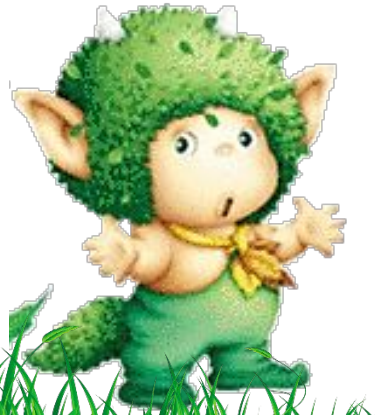

Веселі чоловічки танцювали на травичці,
Та ось з'явився новий – зовсім пустоголовий.
Для вдумливого погляду тут задано урок:
Яке ж число слід вписати в порожній кружок?

1 2 3 4 5 6 7 8

9 10 11 12 13 14 15

16 17 18 19 20

Сьогодні 22.02.2023

Підготовчі вправи

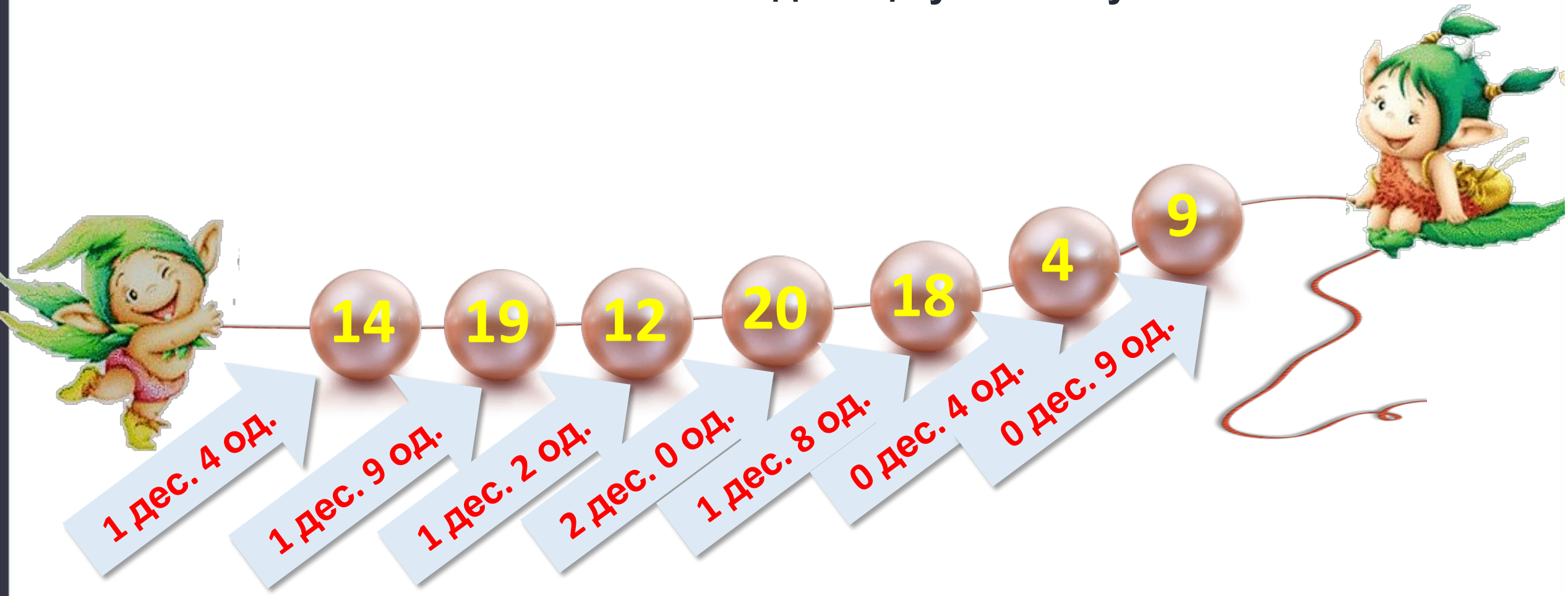

❖ **Назви кількість десятків і кількість одиниць у кожному числі.**

Сьогодні
22.02.2023

Гра «Математична павутинка»

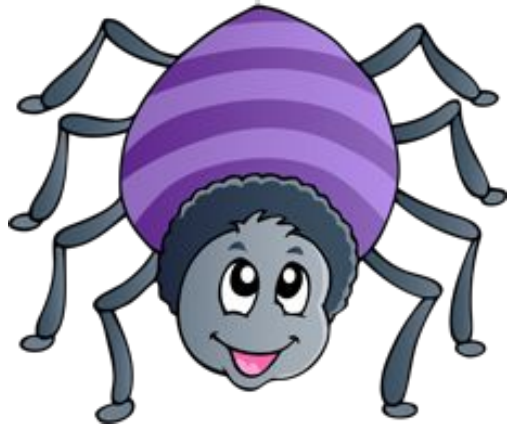

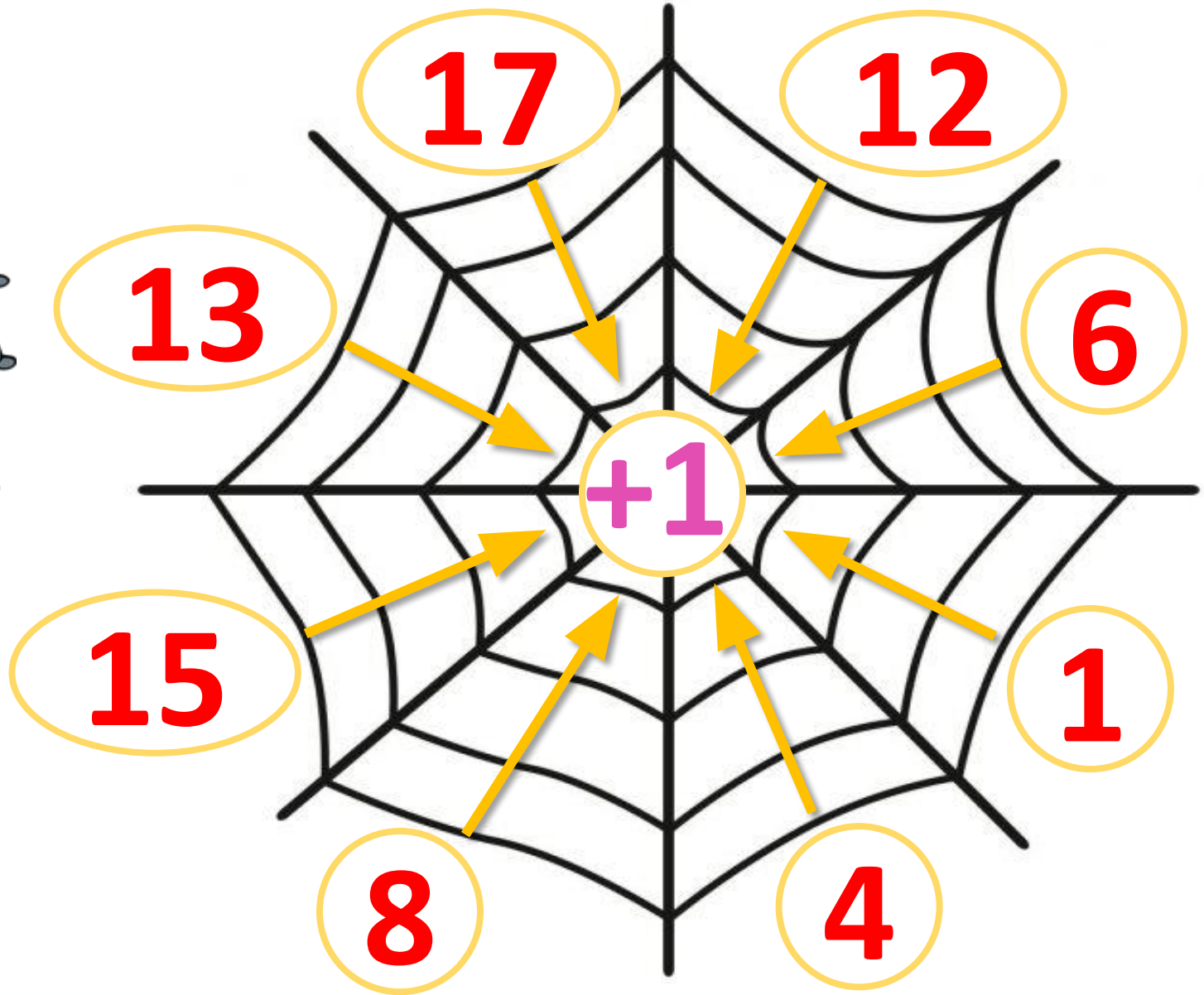

Сьогодні
22.02.2023

Гра «Математична павутинка»

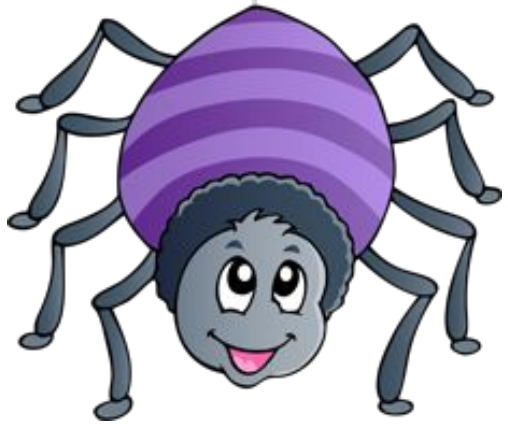

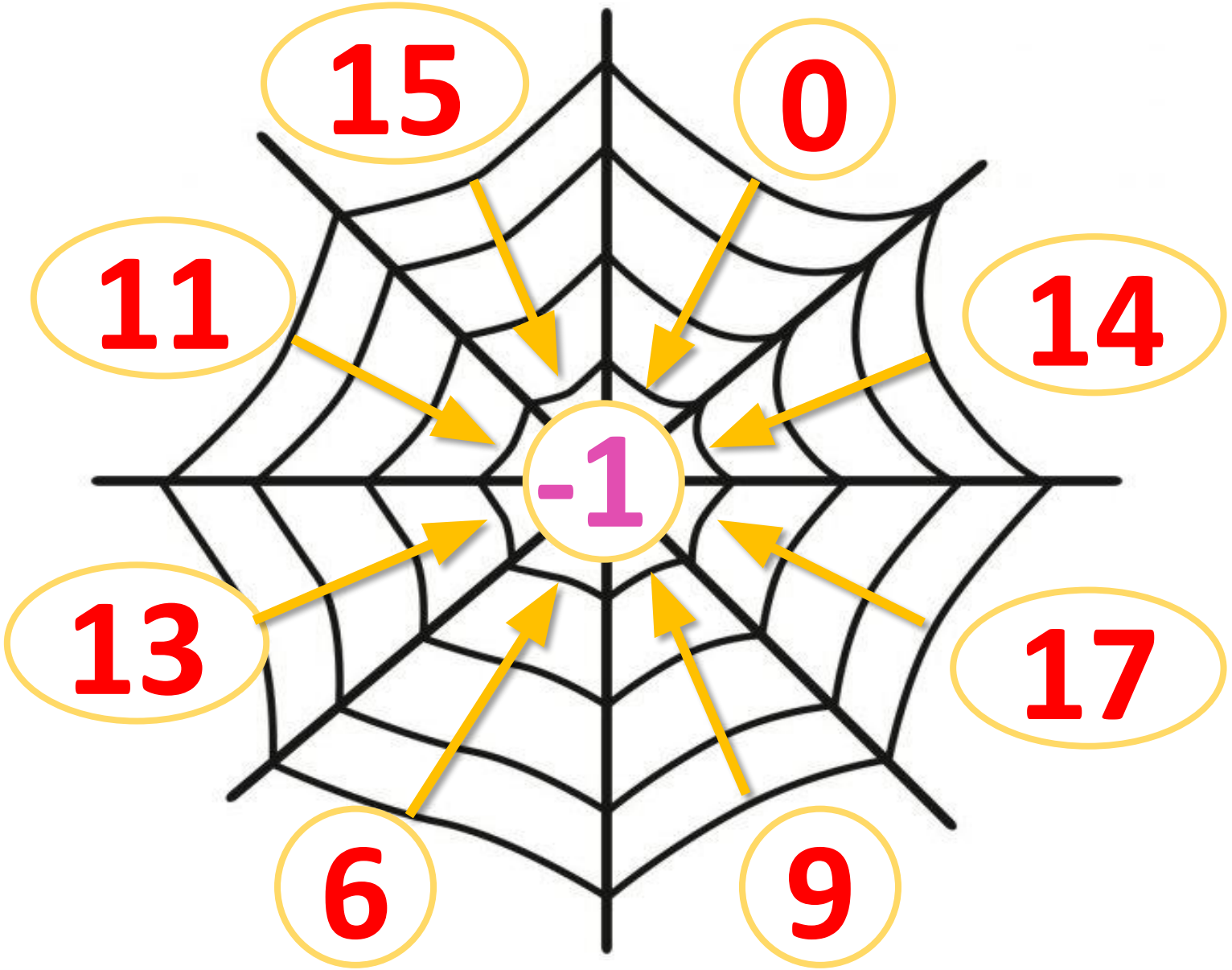

Сьогодні 22.02.2023

Мотивація навчальної діяльності. Дослідження

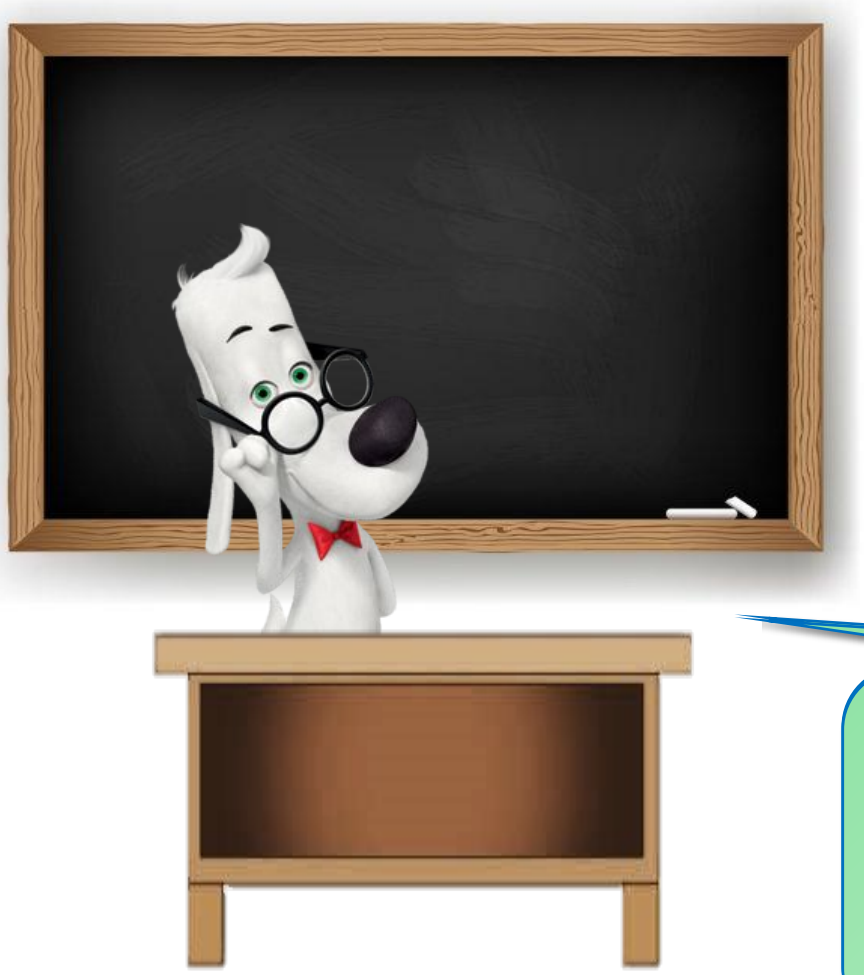

7 < 11

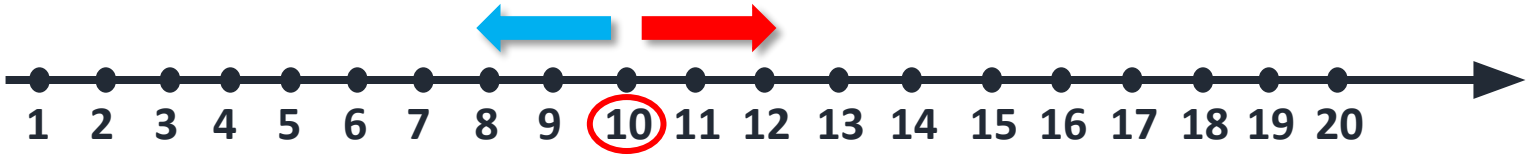

Складіть нерівності за схемою. Зробіть висновок. Висновок: Одноцифрові числа менші за двоцифрові.

Сьогодні 22.02.2023

Робота з підручником. Порівняння двоцифрових чисел

Розглянь малюнок. Прочитай пояснення.

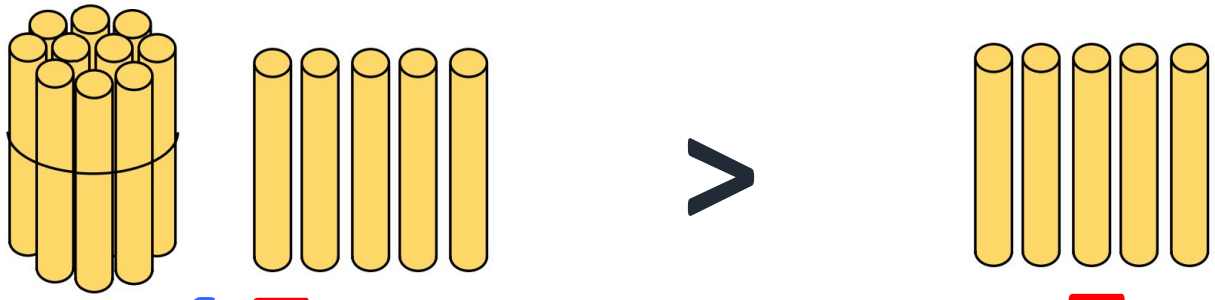

15 > 5

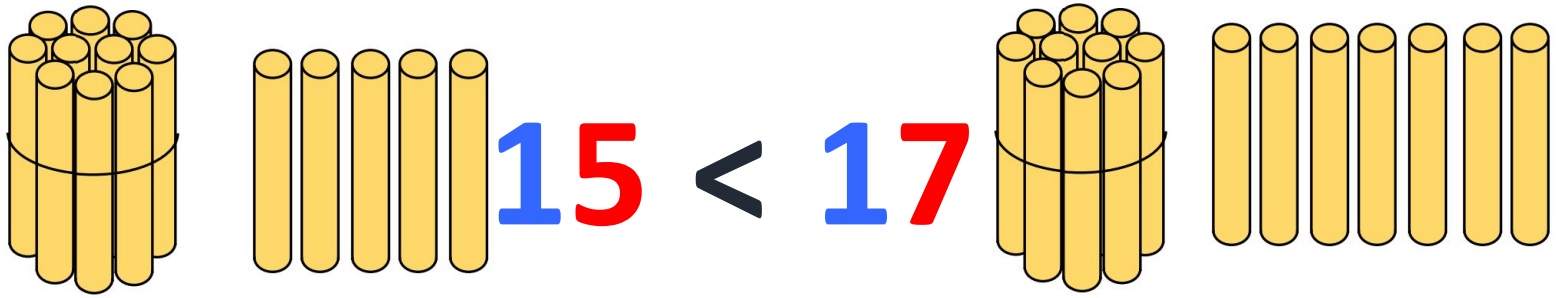

15 < 17

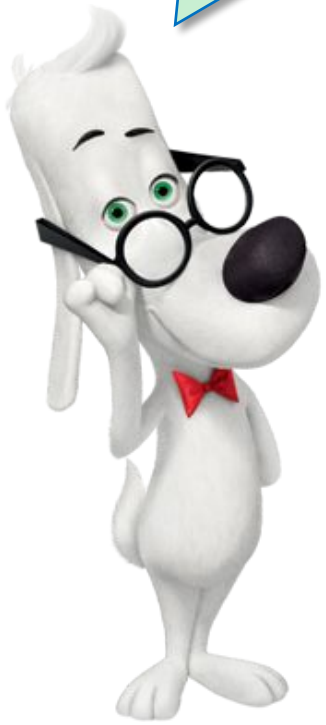

Двоцифрове число більше за одноцифрове.

Підручник. Сторінка 78

Сьогодні
22.02.2023

Довідничок

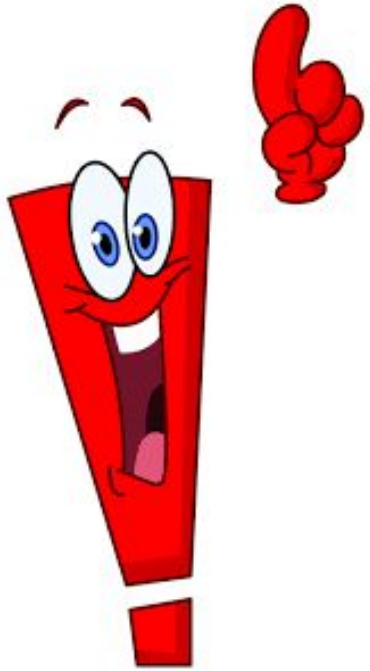

Щоб порівняти числа 15 і 17, треба порівняти їхні одиниці.

15 < 17

Підручник.
Сторінка
78

Сьогодні
22.02.2023

Робота з підручником. Обчислення виразів

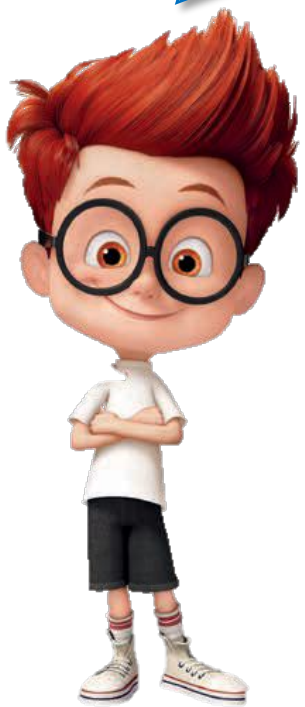

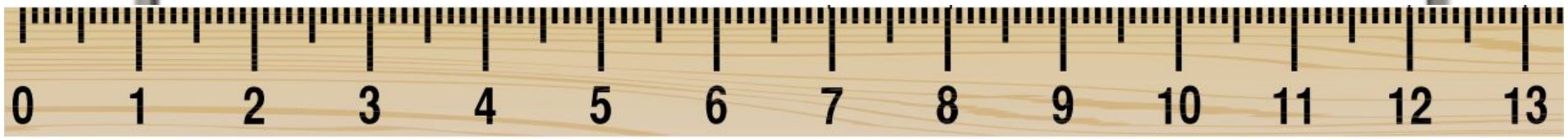

Порівняй числа, скориставшись лінійкою.

12 < 15

9 < 11

14 > 7

10 < 15

1 < 11

Підручник. Сторінка 78

Сьогодні
22.02.2023

Робота з підручником. Порівняння

> = <

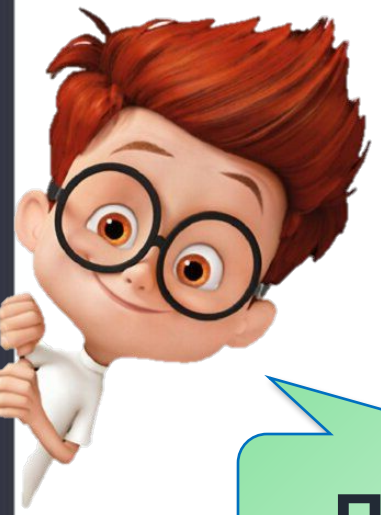

Порівняй.

6 > 3

9 > 2 + 3

6 < 13

17 > 2 + 3

Підручник.
Сторінка
78

Сьогодні 22.02.2023

Робота з підручником. Розв'язування задачі

1

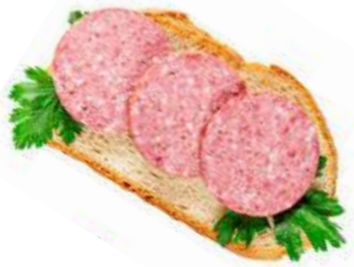

5

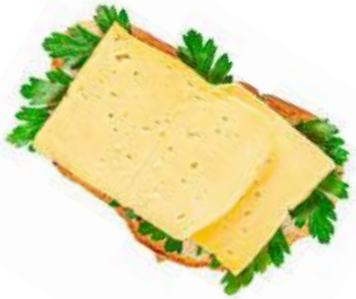

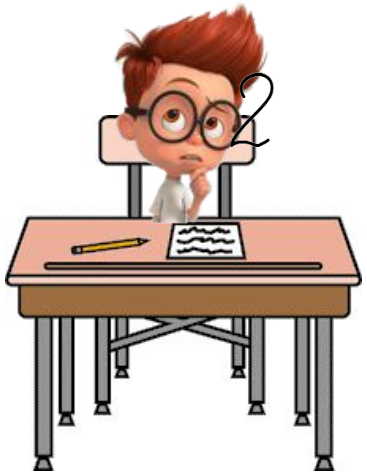

?, на 2 менше

На обід приготували 5 бутербродів із ковбасою, а з сиром — на 2 бутерброди менше.

Скільки бутербродів із сиром приготували на обід?

Заміни слово «менше» на слово «більше». Розв’яжи задачу, що утворилася.

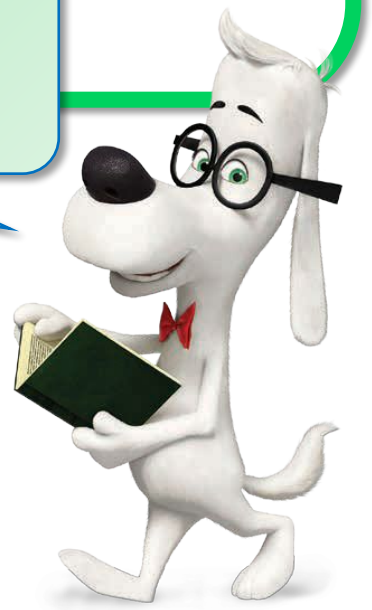

		5	−	2	=	3			

Відповідь: 3 бутерброди із сиром

Підручник. Сторінка 78

Сьогодні 22.02.2023

Робота з підручником. Розв'язування задачі

2

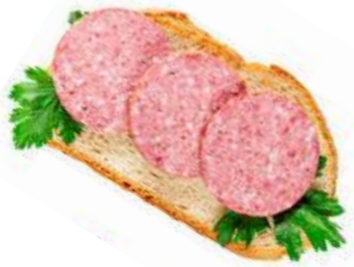

5

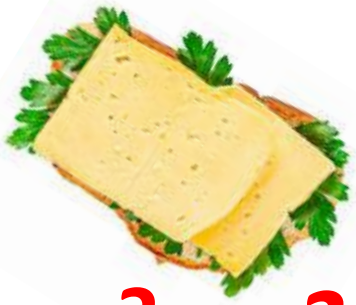

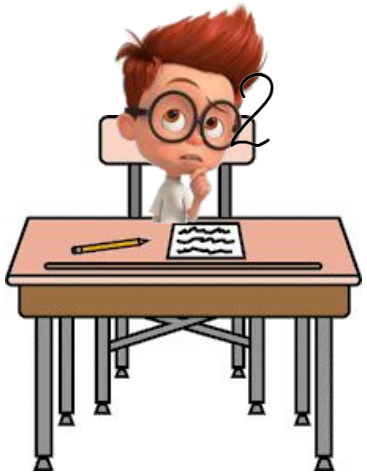

?, на 2 більше

На обід приготували 5 бутербродів із ковбасою, а з сиром — на 2 бутерброди більше. Скільки бутербродів із сиром приготували на обід?

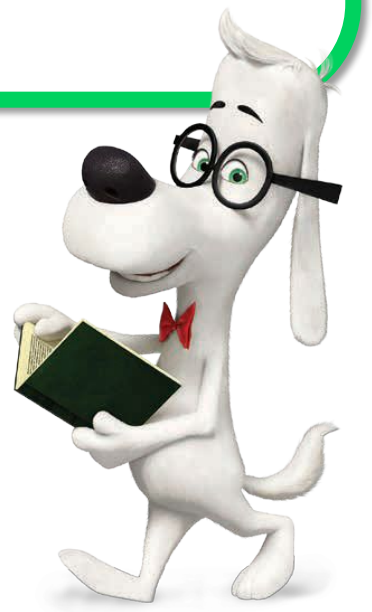

		5	+	2	=	7			

Відповідь: 7 бутербродів із сиром

Підручник. Сторінка 78

Сьогодні 22.02.2023

Робота з підручником. Розв'язування задачі на різницеве порівняння

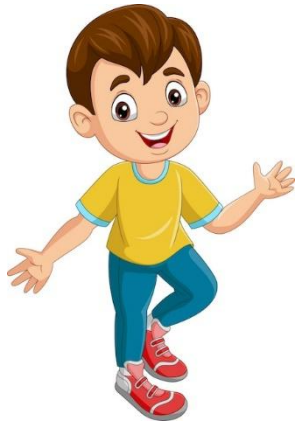

8 років

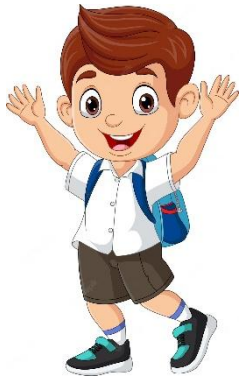

7 років

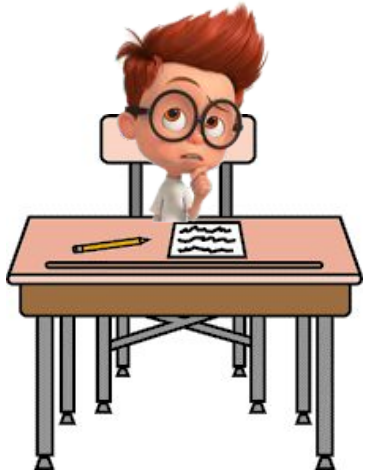

- Миколці 8 років, а його другові Макарові — 7.
- **На скільки років Макар молодший від Миколки?**

		8	−	7	=	1		

Відповідь: на 1 рік молодший.

Підручник. Сторінка 79

Сьогодні 22.02.2023

Робота з підручником. Порівняння предметів

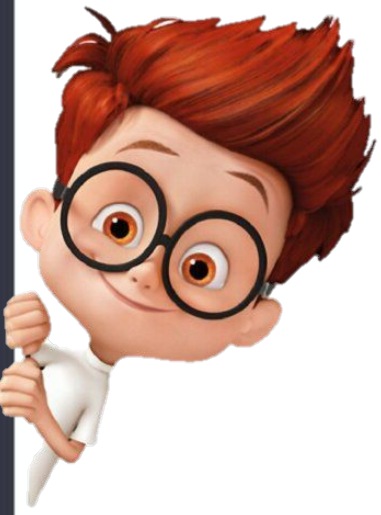

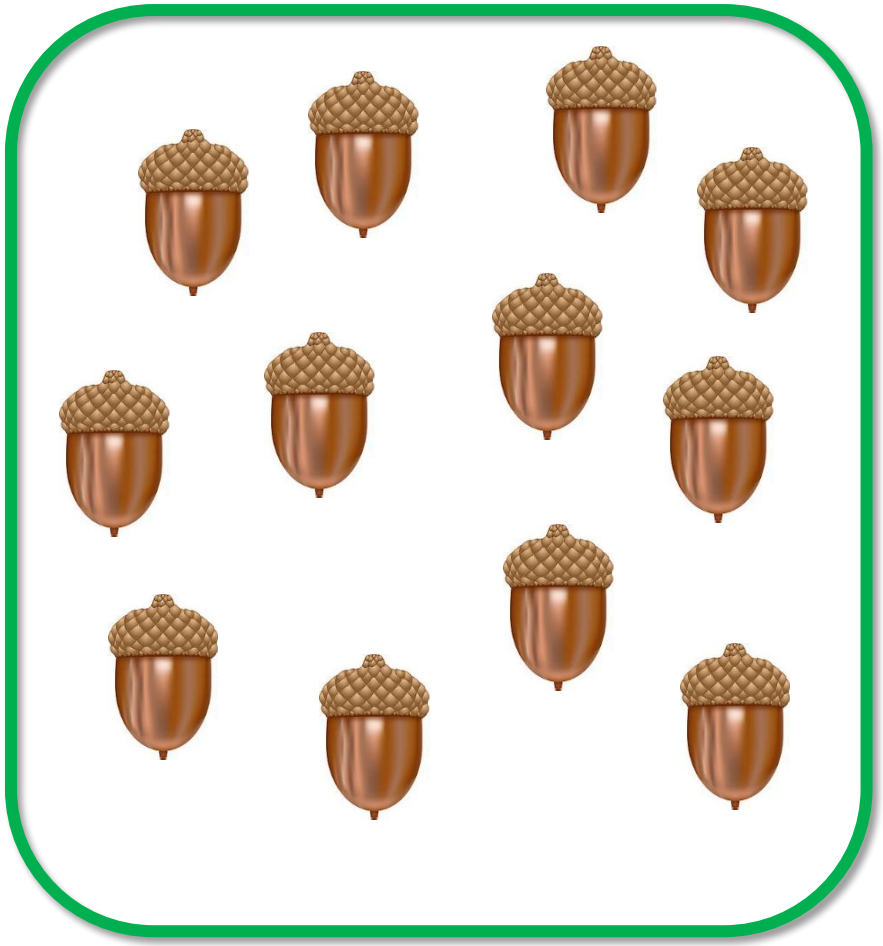

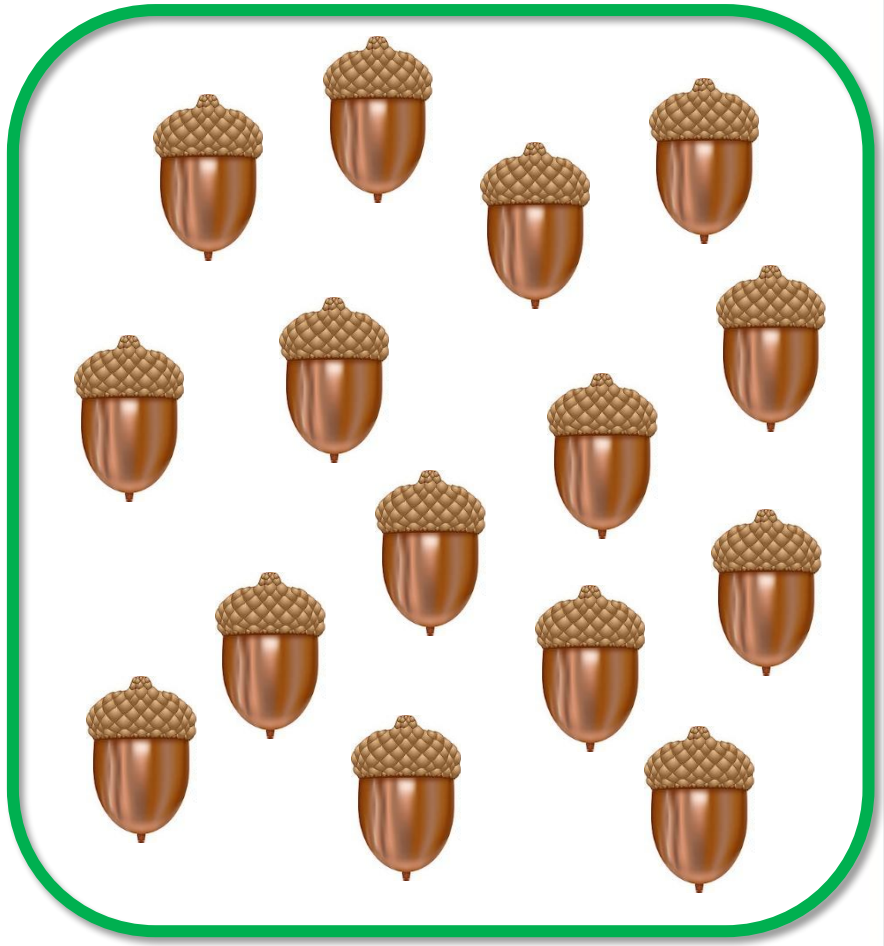

Скільки жолудів на першому малюнку? на другому? Порівняй ці числа.

12 < 15

Підручник. Сторінка 79

Сьогодні
22.02.2023

Закріплення вивченого матеріалу. Складання нерівностей за малюнками

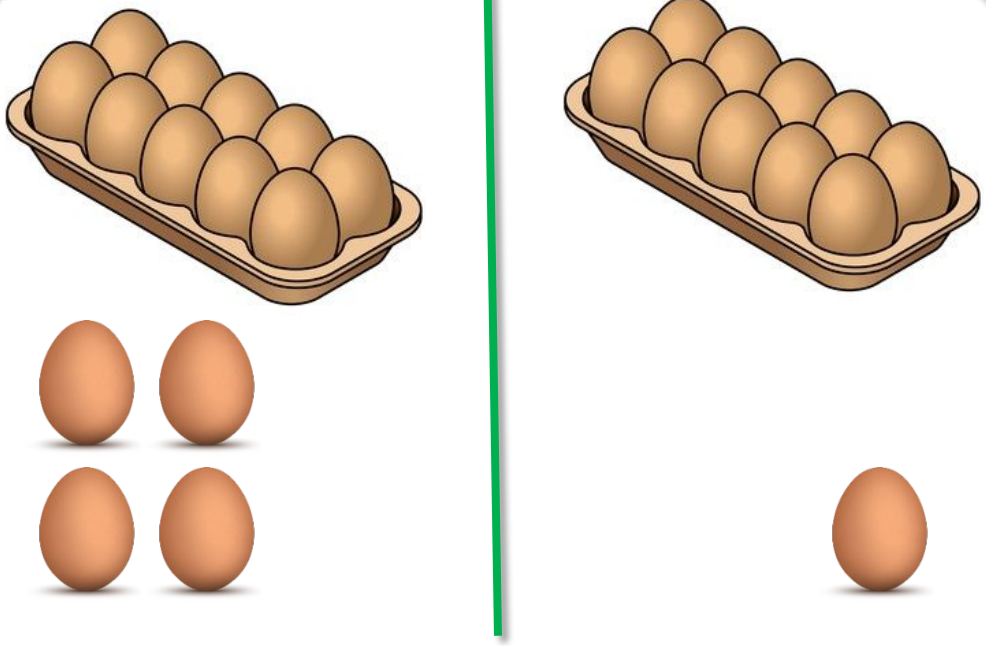

14 > 11

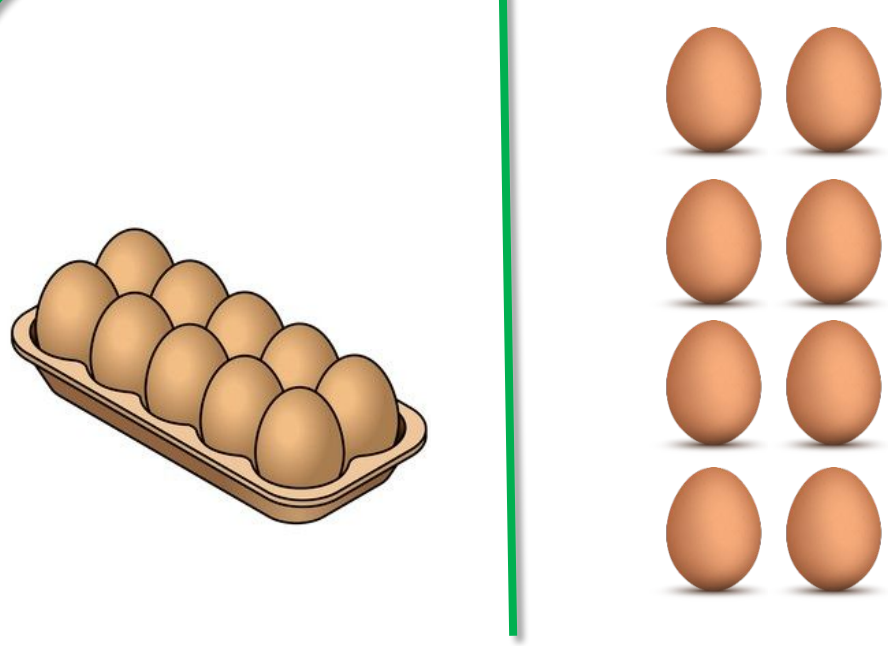

10 > 8

Сьогодні
22.02.2023

Закріплення вивченого матеріалу. Складання нерівностей за малюнками

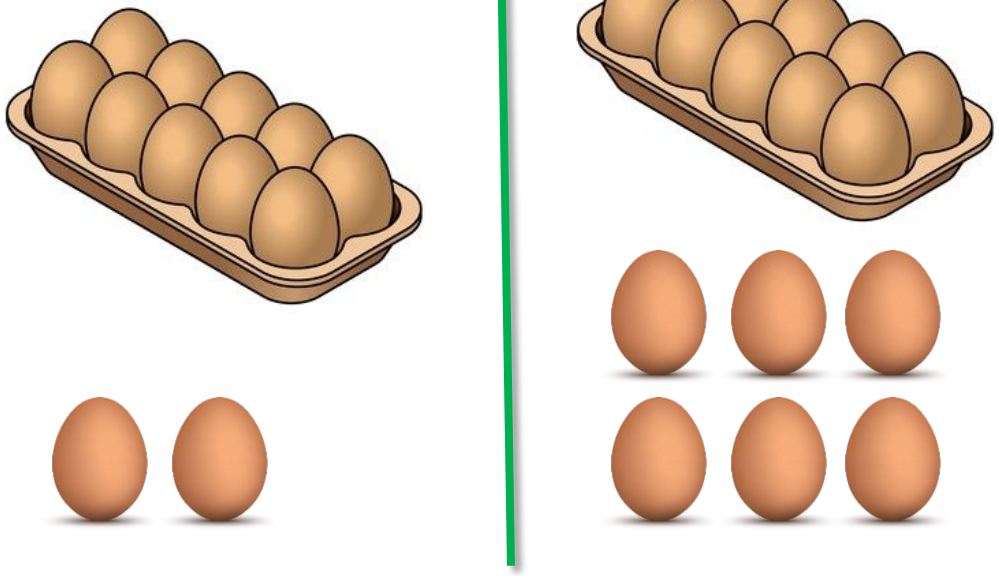

12 < 16

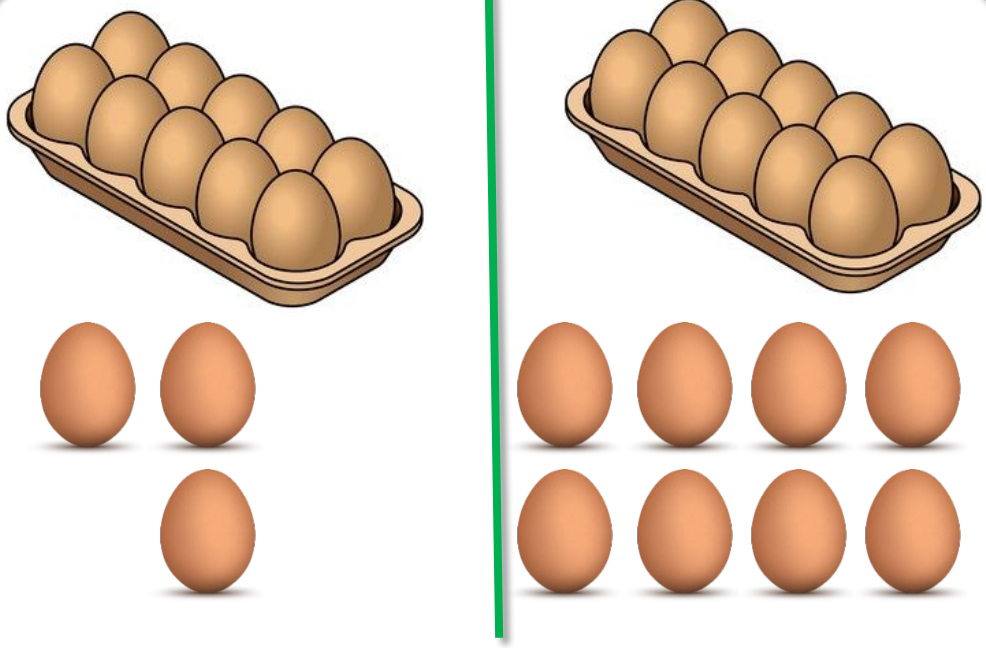

13 < 18

Сьогодні
22.02.2023

Закріплення вивченого матеріалу. Робота за малюнком

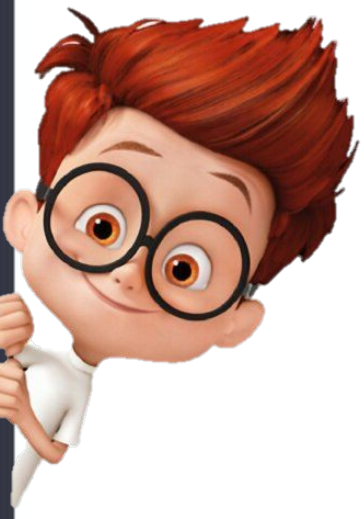

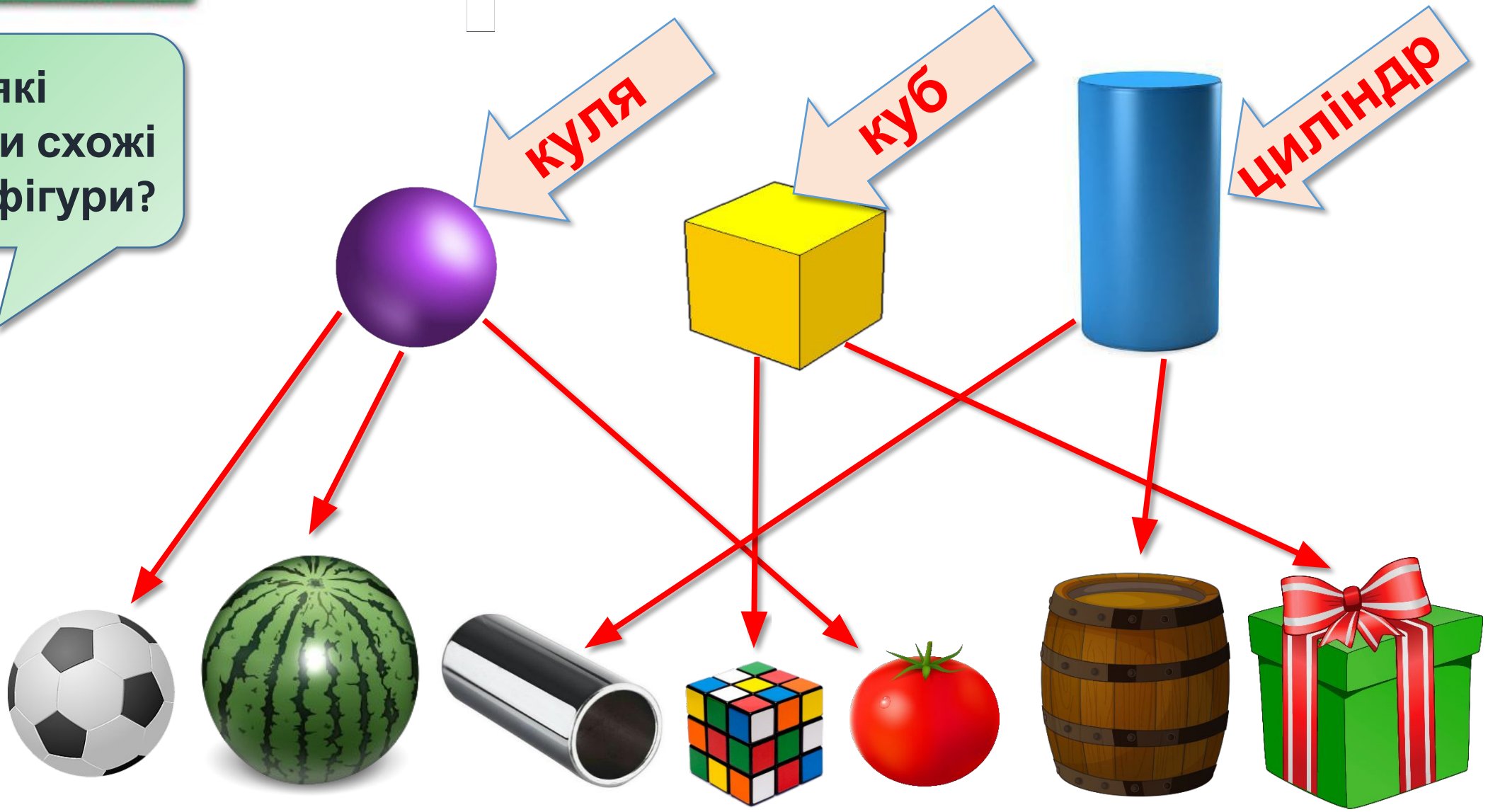

На які предмети схожі об'ємні фігури?

Сьогодні
22.02.2023

(щоби відкрити інтерактивне завдання, натисніть на помаранчевий прямокутник)

Відкрити онлайнове інтерактивне завдання