Снятие мерок для построения чертежа фартука

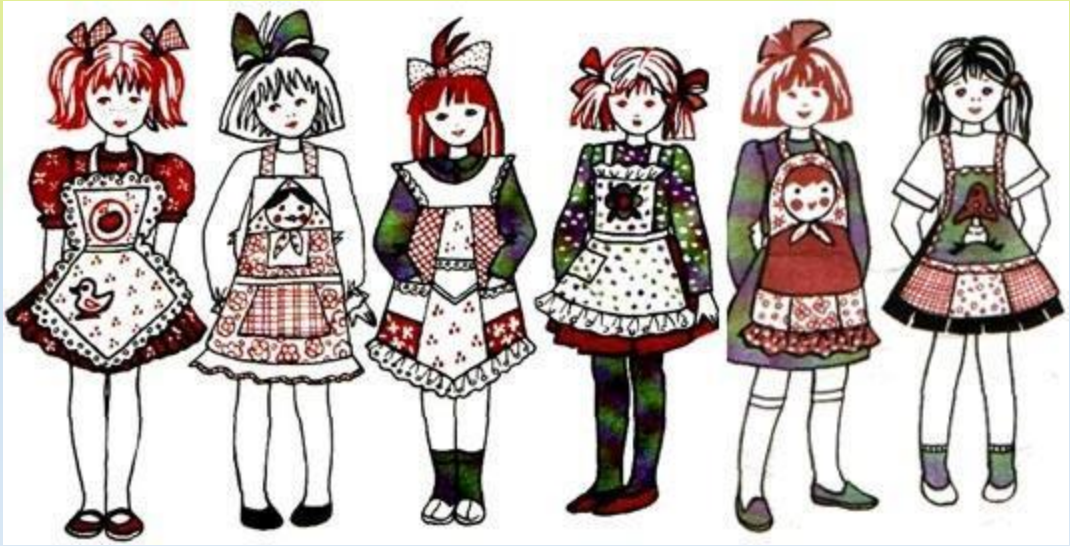

5 класс

Учитель технологии:

Криуля Елена Ивановна

МКОУ Митрофановская СОШ

Меня зовут Маша

А я – Саша!

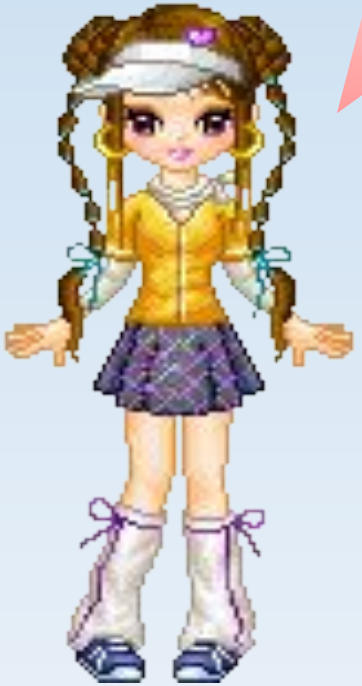

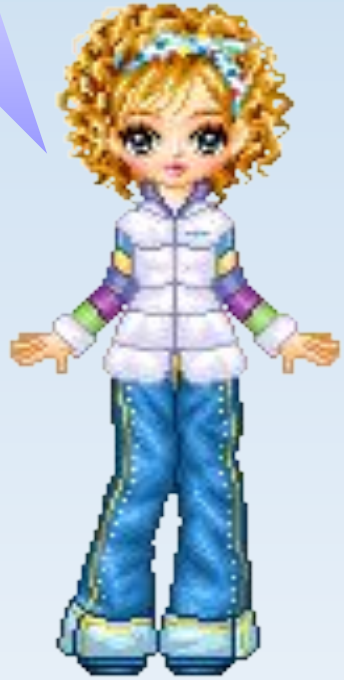

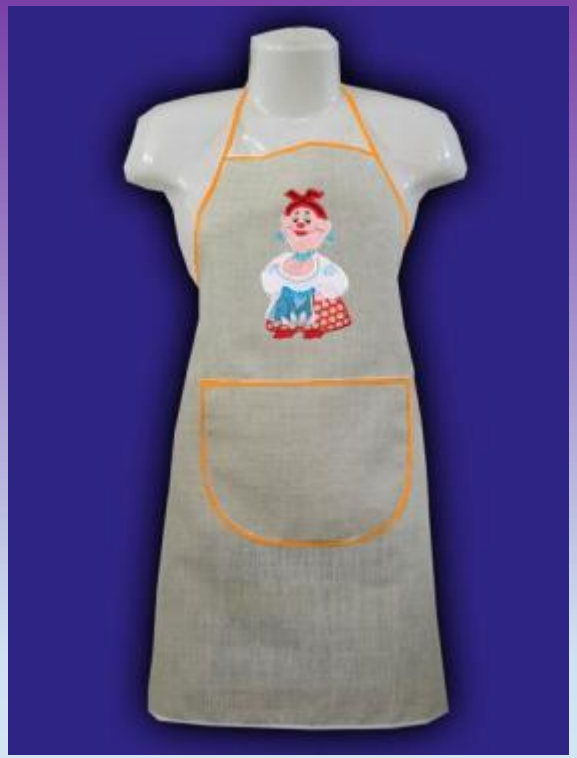

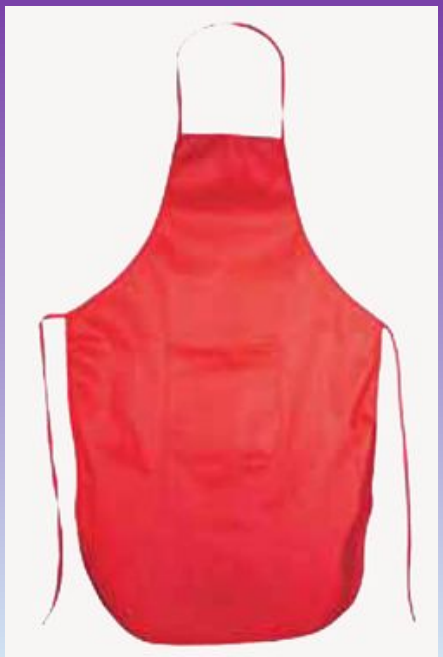

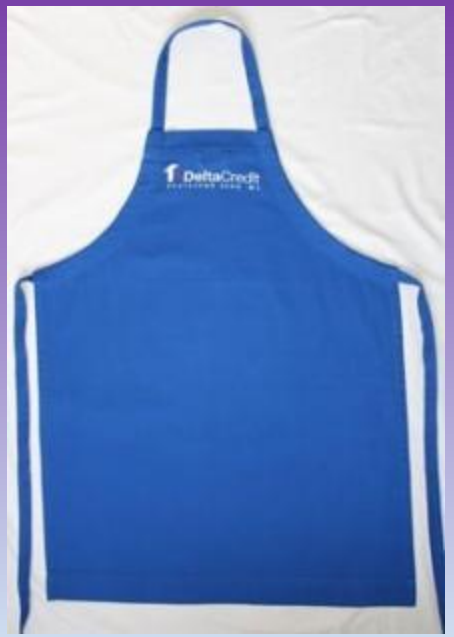
DeltaCredit

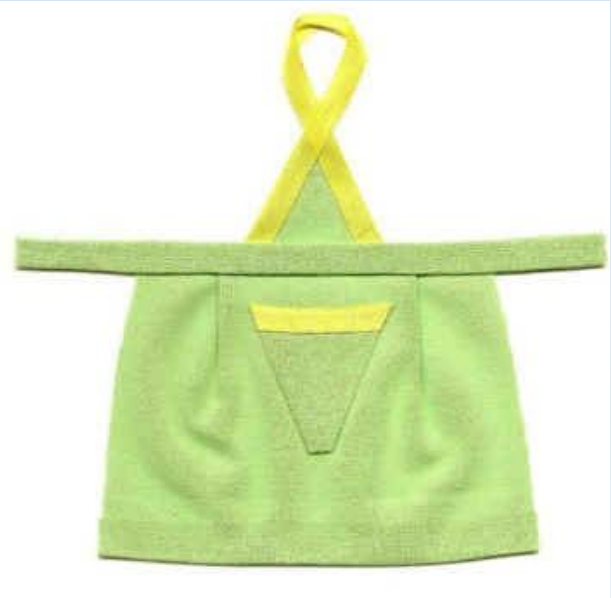

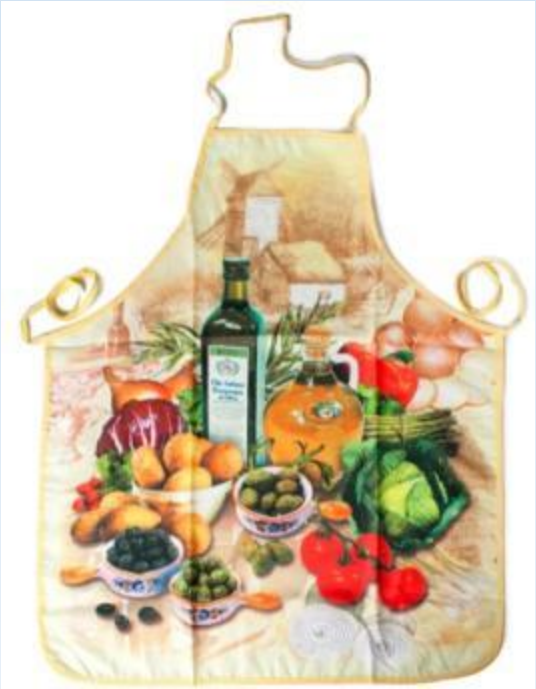

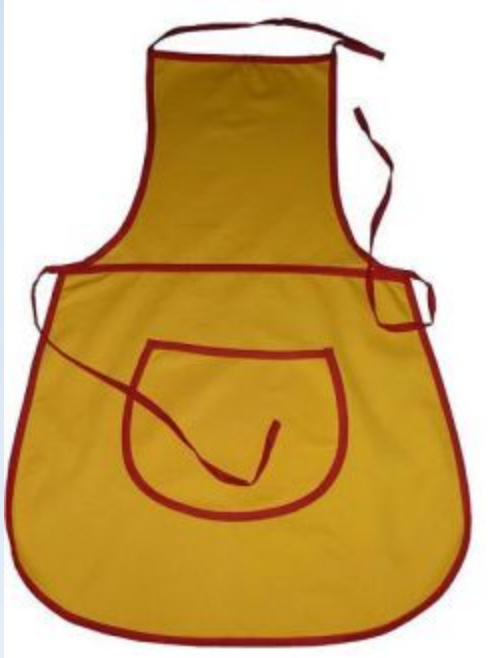

Г А Р Д Е Р О Б

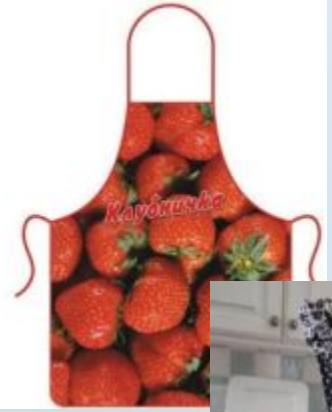

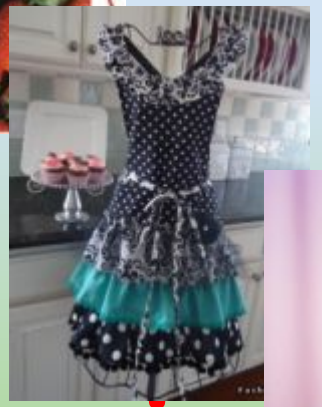

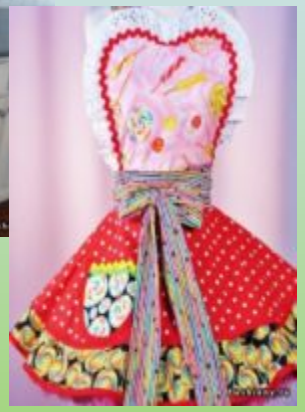

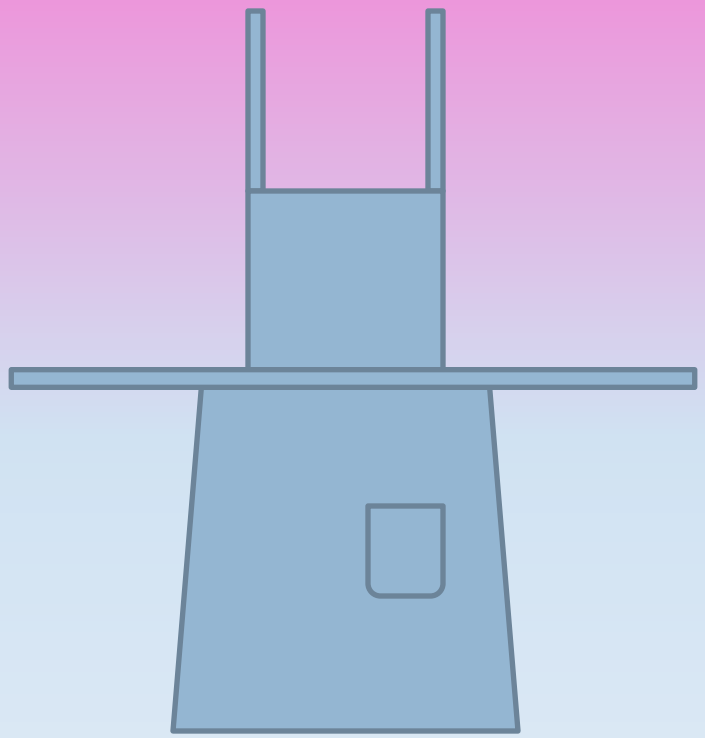

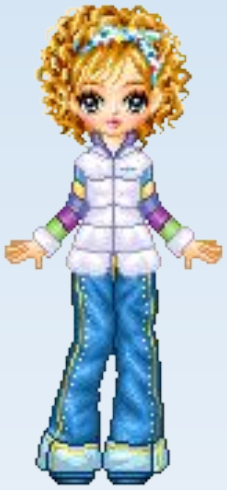

Детали

фартука

ПОВТОРИМ ?

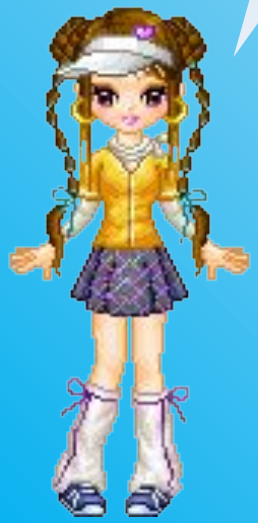

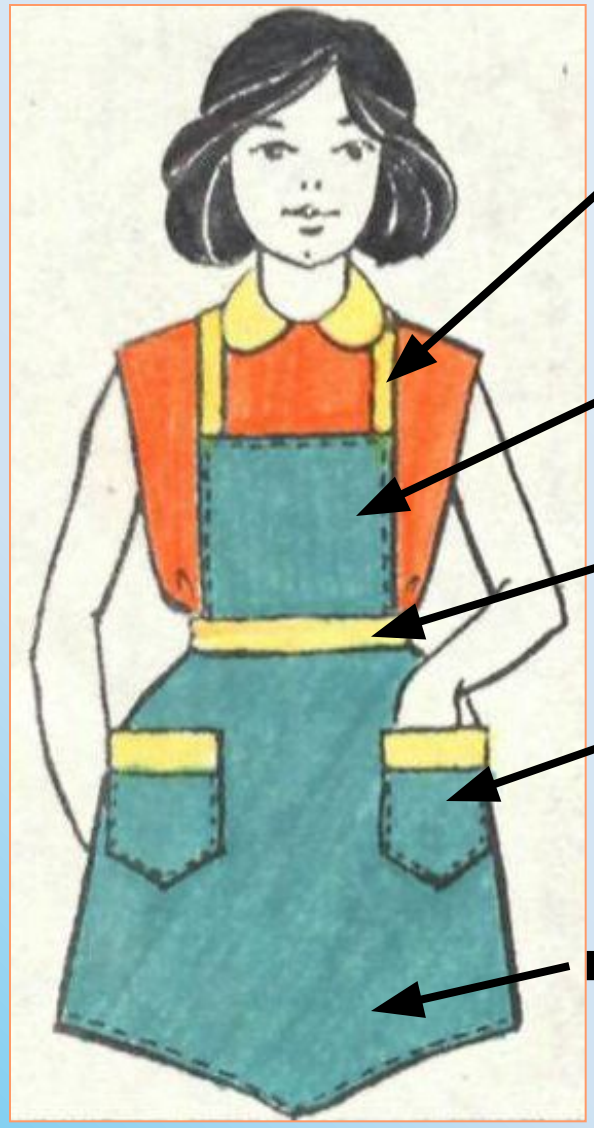

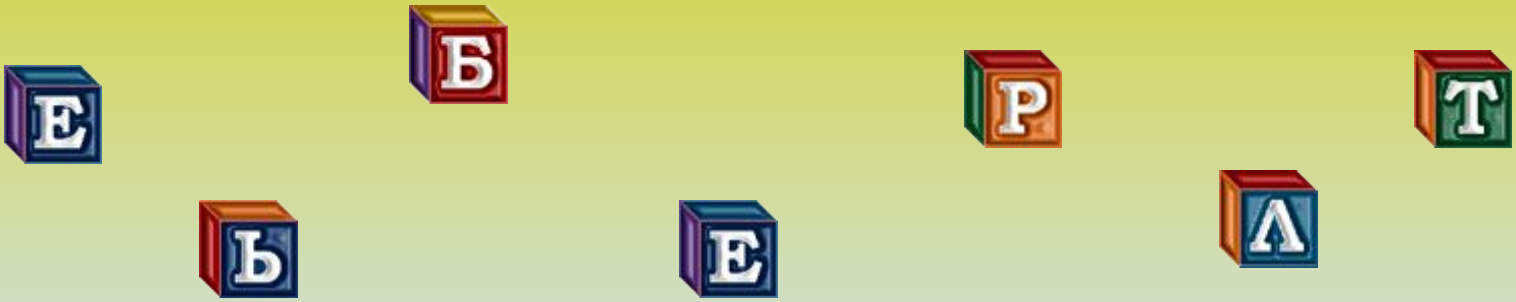
Е
Б
Р
Т
Ь
Е
Л

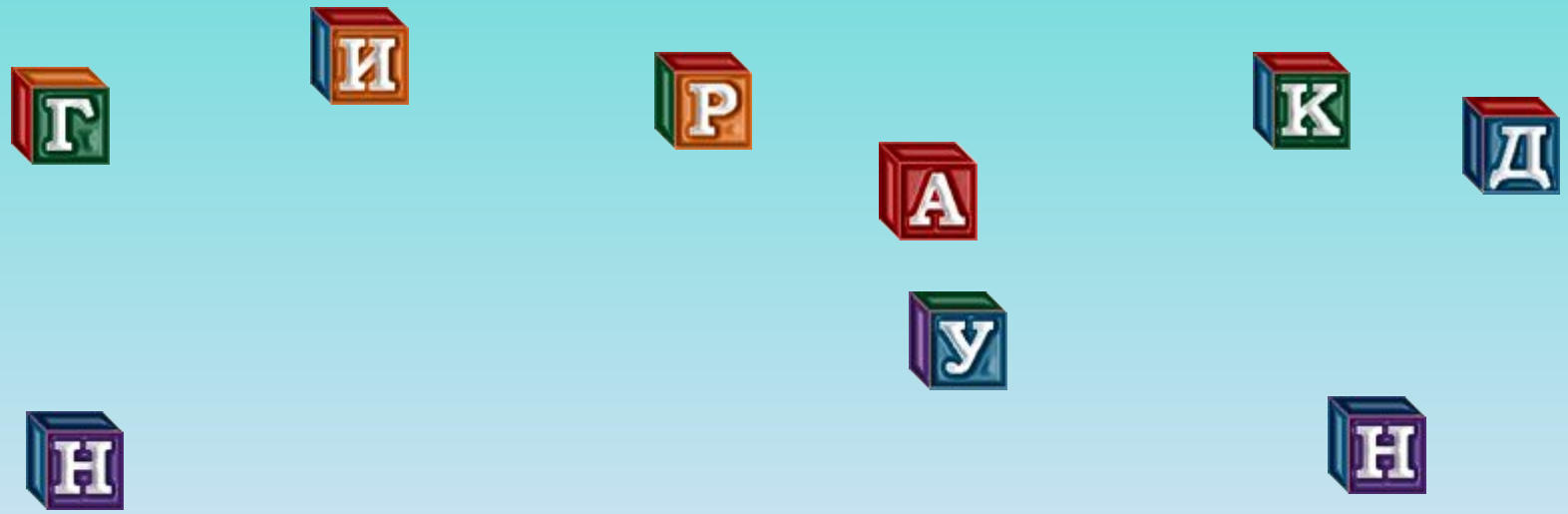
Г
И
Р
А
К
Д
У
Н
Н

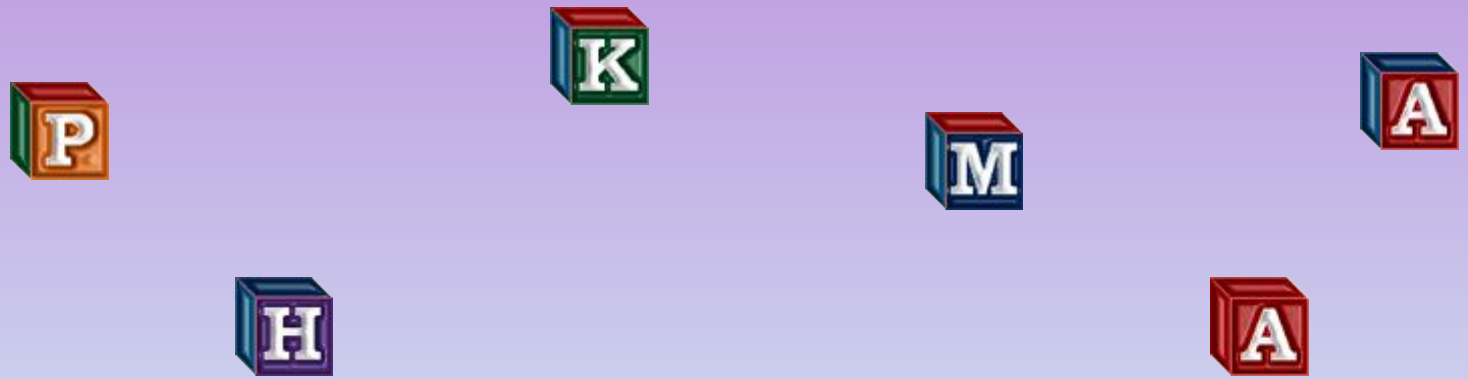
P
K
M
A
H
A

Условные линии

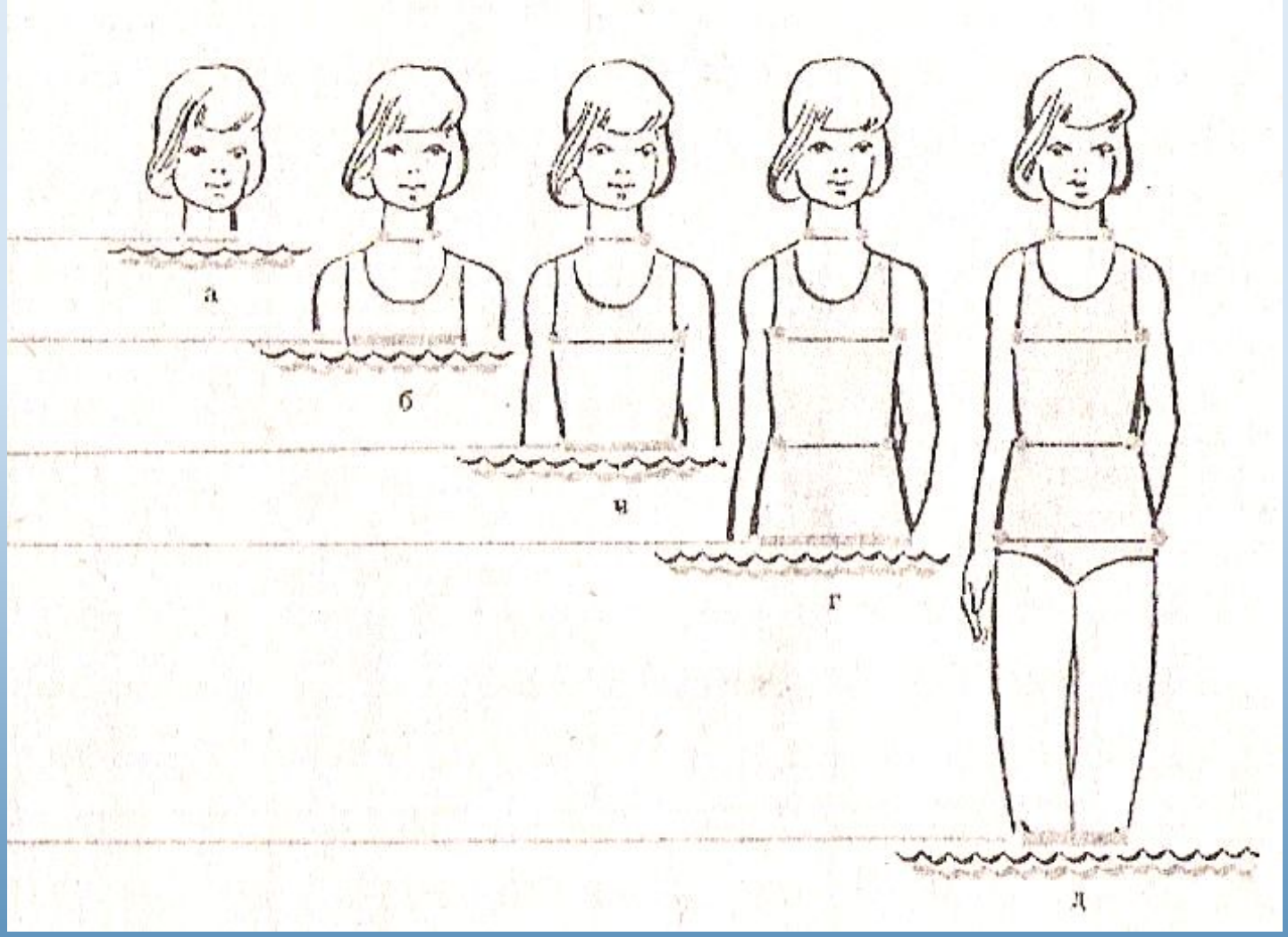

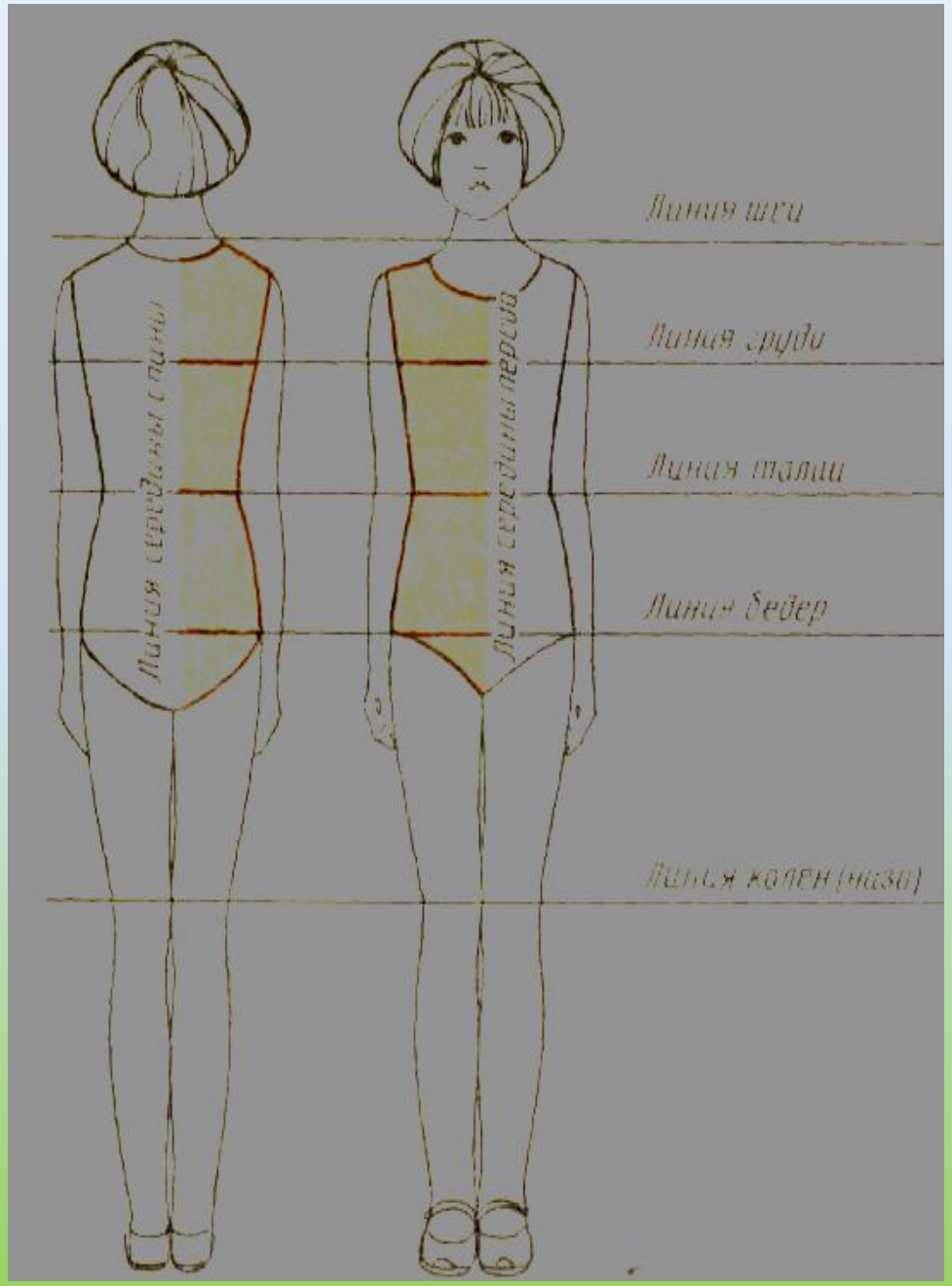
Линия шеи
Линия груди
Линия талии
Линия бедер
Линия колен (низ)
Линия середины спины
Линия середины переда

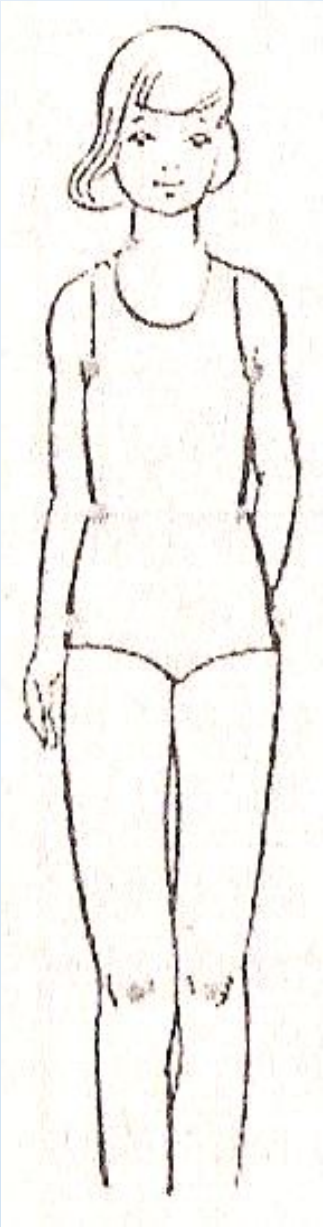

Нарисуйте условные линии

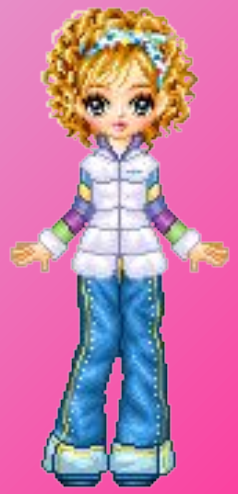

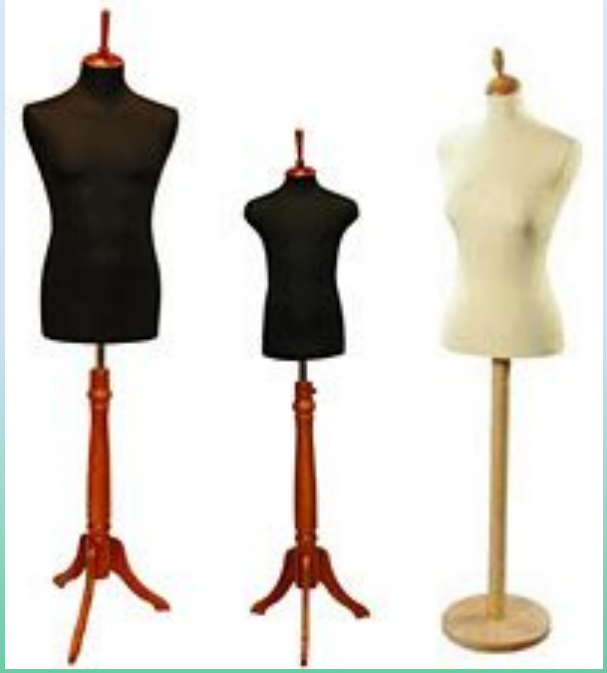

М А Н Е К Е Н

Правила снятия мерок:

1. Мерки снимаются *сантиметровой лентой*. При измерении, сантиметровую ленту *не* следует *натягивать* или *ослаблять.*
2. Мерки снимают *по правой* стороне фигуры.
3. Талию предварительно опоясывают *шнурком*.
4. При снятии мерок измеряемый должен стоять *прямо* без напряжения.
5. Мерки *длин* записываются полностью. Мерки *ширины и обхватов* записываются в половинном размере, так как чертеж строят на одну половину фигуры. (С)

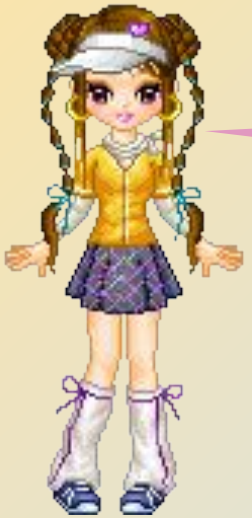

Обозначение мерок	Название мерок	Как снимать мерки
СТ	ПОЛУОБХВАТ ТАЛИИ	ИЗМЕРЯЕТСЯ ПО САМОМУ УЗКОМУ МЕСТУ ФИГУРЫ ЧЕЛОВЕКА
СБ	ПОЛУОБХВАТ БЕДЕР	ИЗМЕРЯЕТСЯ ПО ЛИНИИ БЕДЕР ГОРИЗОНТАЛЬНО
ДН	ДЛИНА НАГРУДНИКА	ИЗМЕРЯЕТСЯ ОТ ЛИНИИ ТАЛИИ ВВЕРХ ДО ЖЕЛАЕМОЙ ДЛИНЫ
ДИ	ДЛИНА ИЗДЕЛИЯ	ИЗМЕРЯЕТСЯ ОТ ЛИНИИ ТАЛИИ ВНИЗ ДО ЖЕЛАЕМОЙ ДЛИНЫ

Запишите обозначения согласно названиям мерок

ПОЛУОБХВАТ ТАЛИИ

ДЛИНА ИЗДЕЛИЯ

ДЛИНА НАГРУДНИКА

ПОЛУОБХВАТ БЕДЕР

ПОЛУОБХВАТ ТАЛИИ → Ст

ДЛИНА ИЗДЕЛИЯ → Ди

ДЛИНА НАГРУДНИКА → Дн

ПОЛУОБХВАТ БЕДЕР → Сб

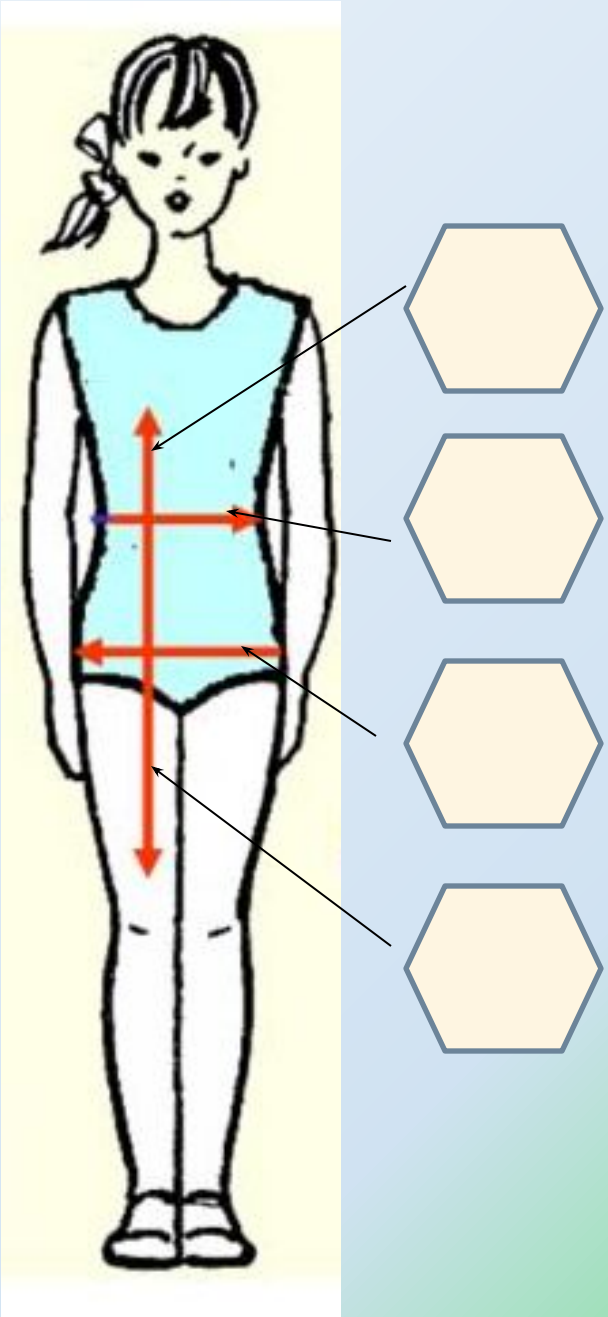

Подставьте обозначение мерок

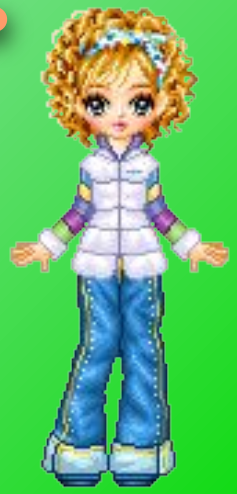

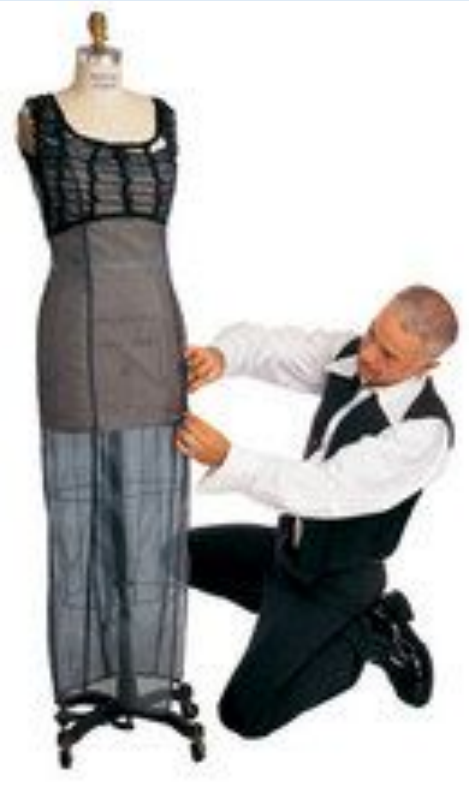

З А К Р О Й Щ И К

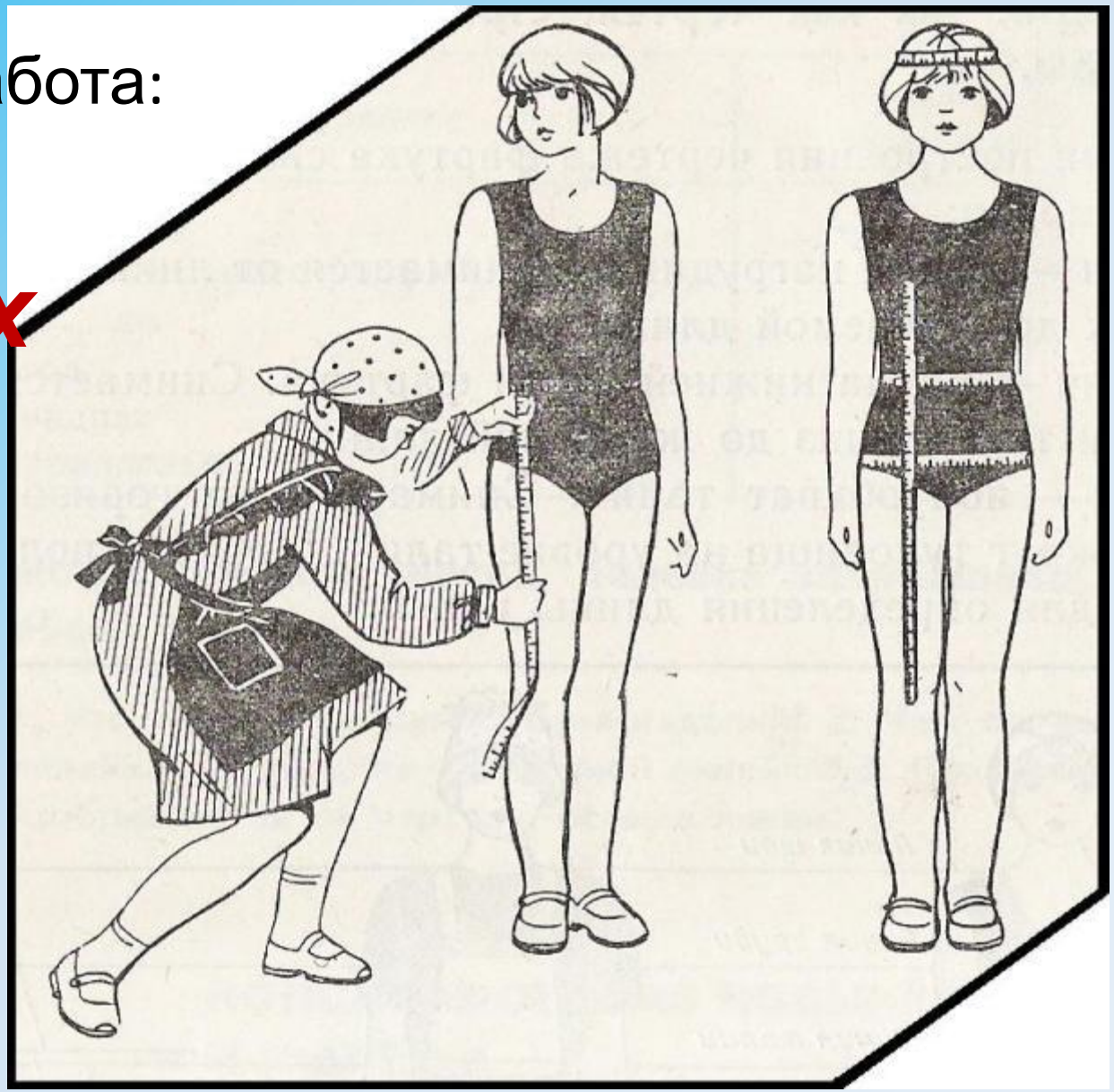

Практическая работа:

«Снятие мерок и их запись»

СТ

ДН

СБ

ДИ

Домашнее задание

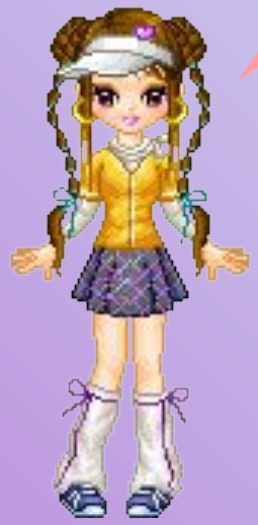

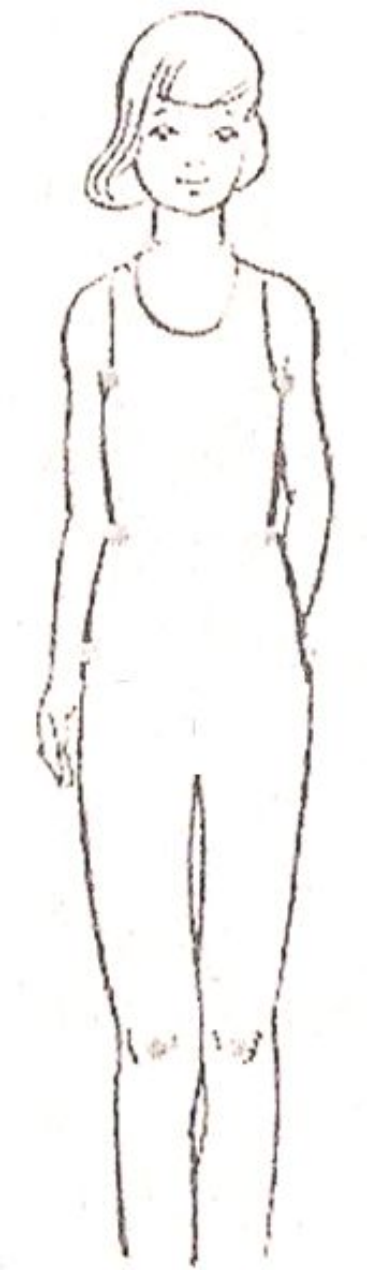

Давайте порисуем

Вам с нами было интересно?

Спасибо за внимание

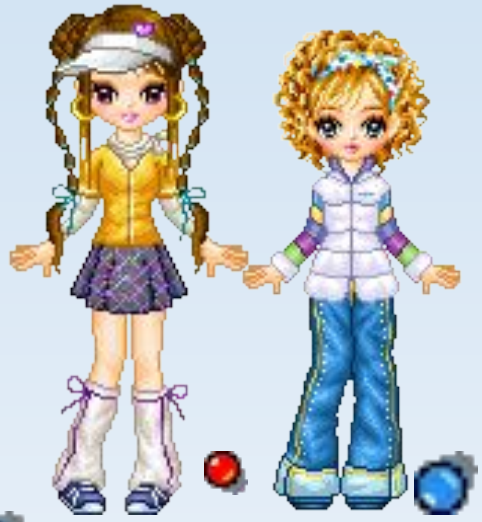