Прямоугольник, ромб, квадрат

Задания для устного счета
Упражнение 4

8 класс

Все права защищены. Copyright © 2009. http://www.mathvaz.ru

Copyright ©

ABCD – прямоугольник

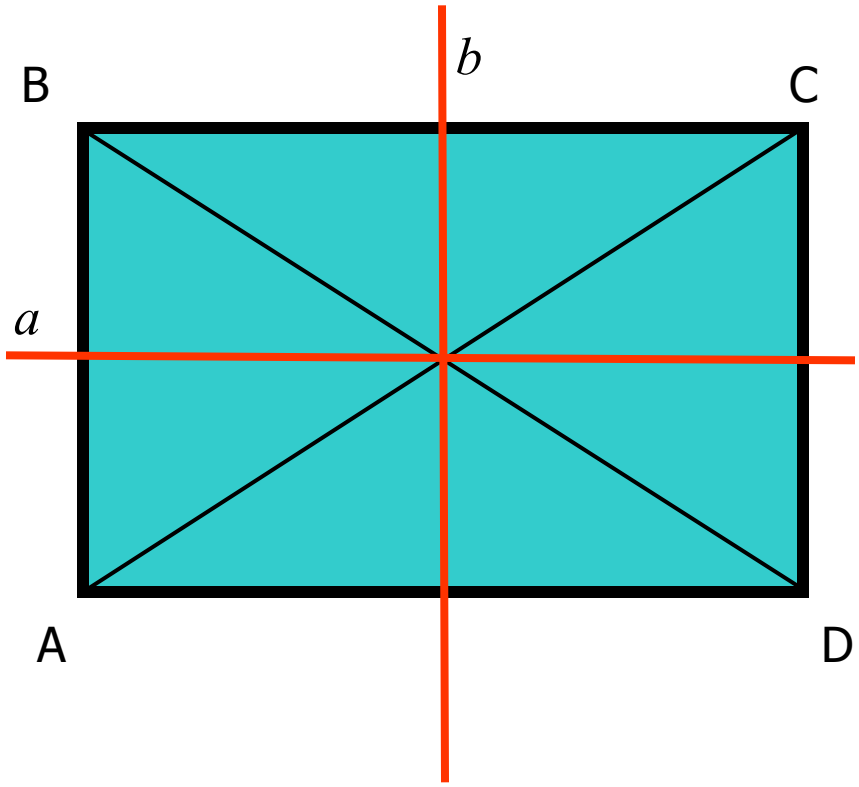

- Сколько у него углов, сторон, вершин? Назовите их.
- Чему равна величина его углов?
- Какие стороны равны между собой?
- Является ли диагональ AC его осью симметрии?
- Является ли диагональ BD его осью симметрии?
- Есть ли у него оси симметрии? Как они проходят?

ABCD – квадрат

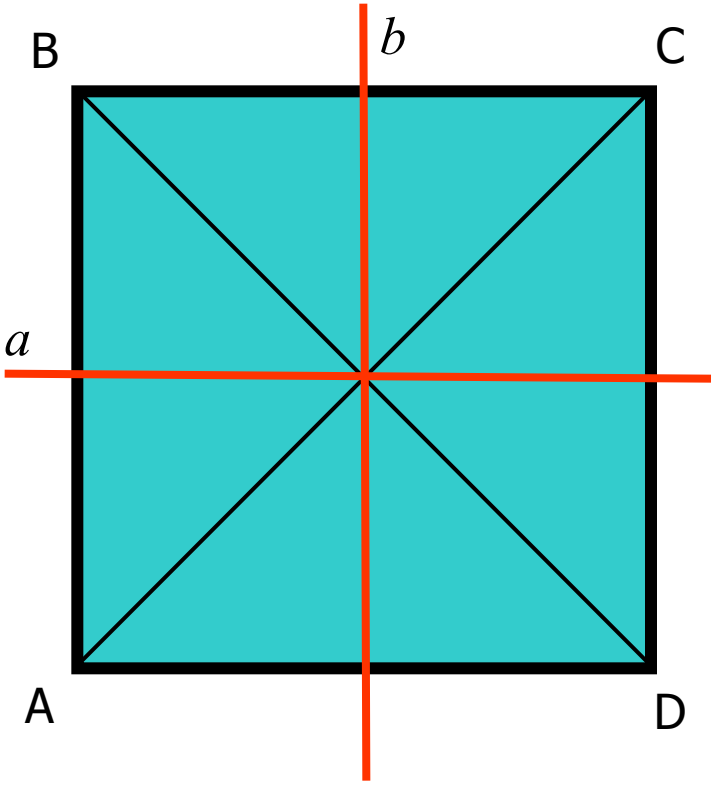

- Сколько у него углов, сторон, вершин? Назовите их.
- Чему равна величина его углов?
- Какие стороны равны между собой?
- Является ли диагональ AC его осью симметрии?
- Является ли диагональ BD его осью симметрии?
- Есть ли у него еще оси симметрии? Как они проходят?

ABCD – ромб

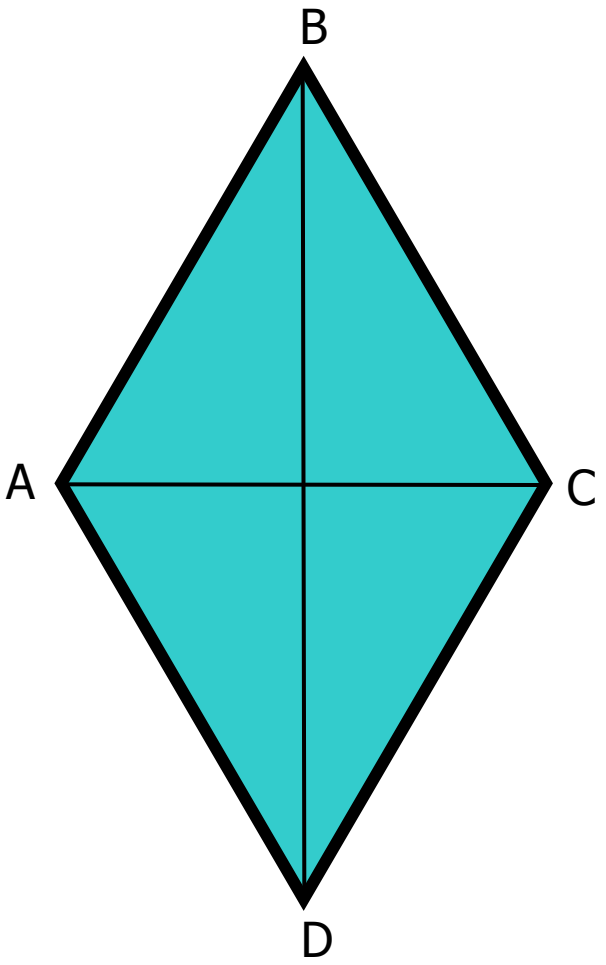

- Сколько у него углов, сторон, вершин? Назовите их.
- Какие стороны равны между собой?
- Является ли диагональ AC его осью симметрии?
- Является ли диагональ BD его осью симметрии?
- Есть ли у него еще оси симметрии?
- Чему равны углы, образованные его диагоналями?

Найдите периметр квадрата

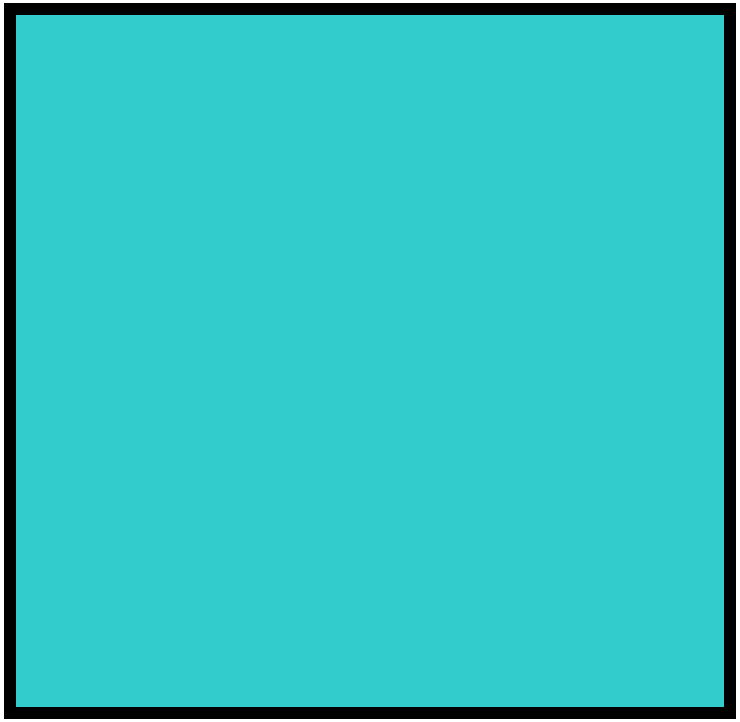

15 см

Правильный ответ: ?

Найдите периметр прямоугольника

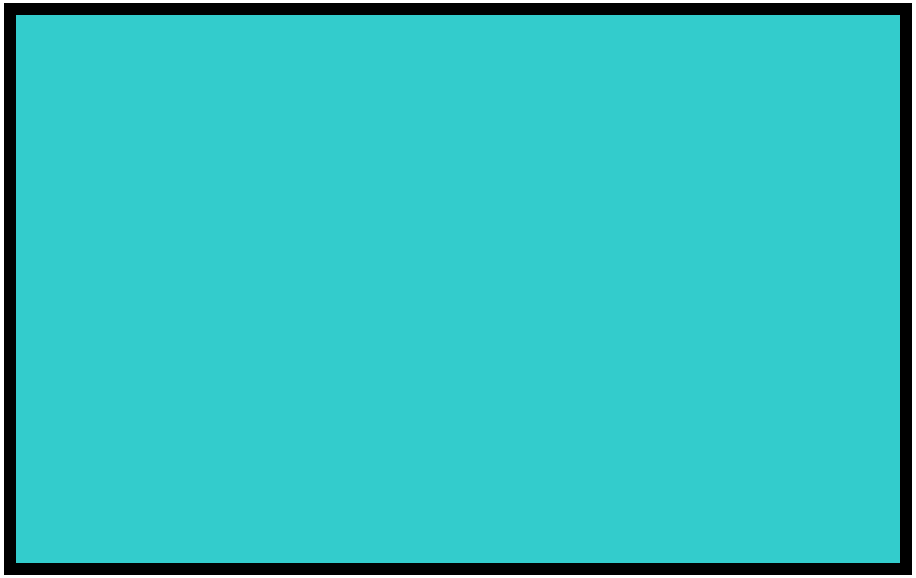

2,5 дм

1 дм

Правильный ответ: ?

Найдите периметр ромба

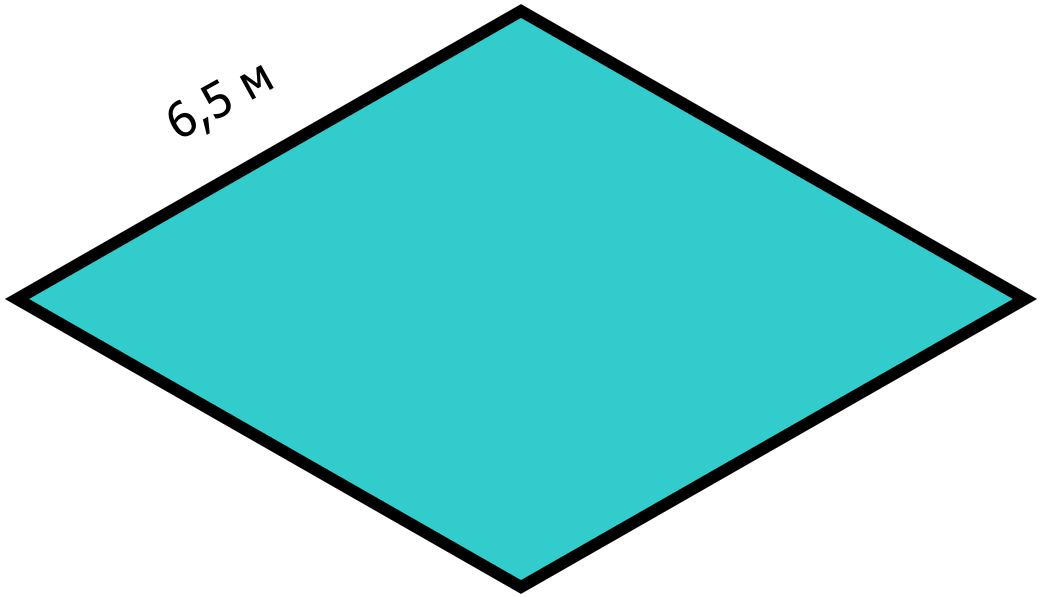

Правильный ответ: ?

Найдите периметр прямоугольника

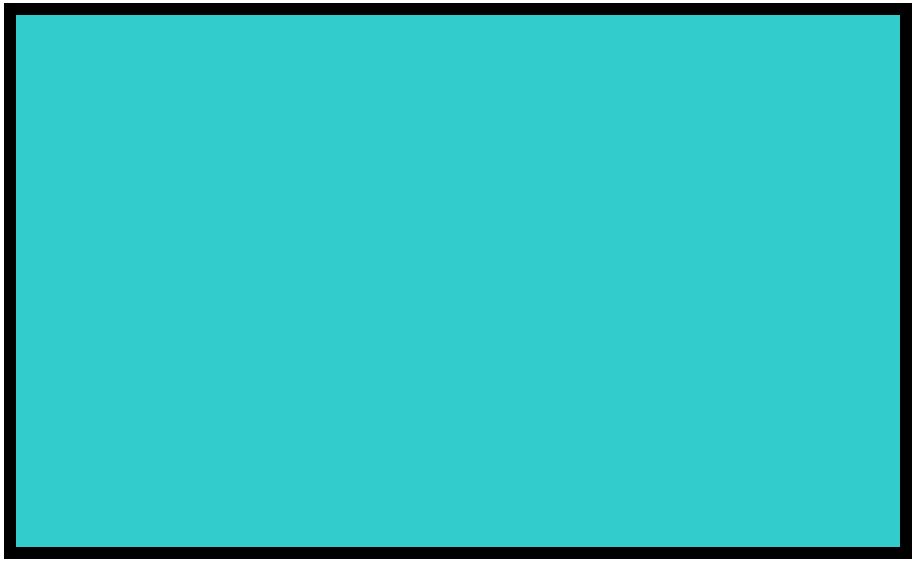

1,5 дм

9 см

Правильный ответ: ?

Найдите периметр ромба

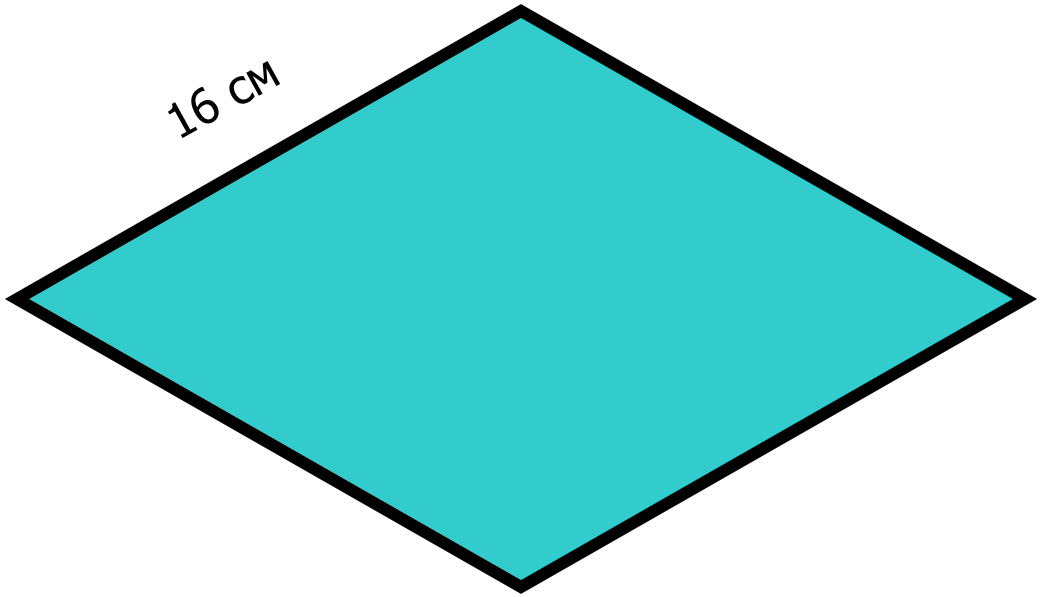

Правильный ответ: ?

Найдите периметр квадрата

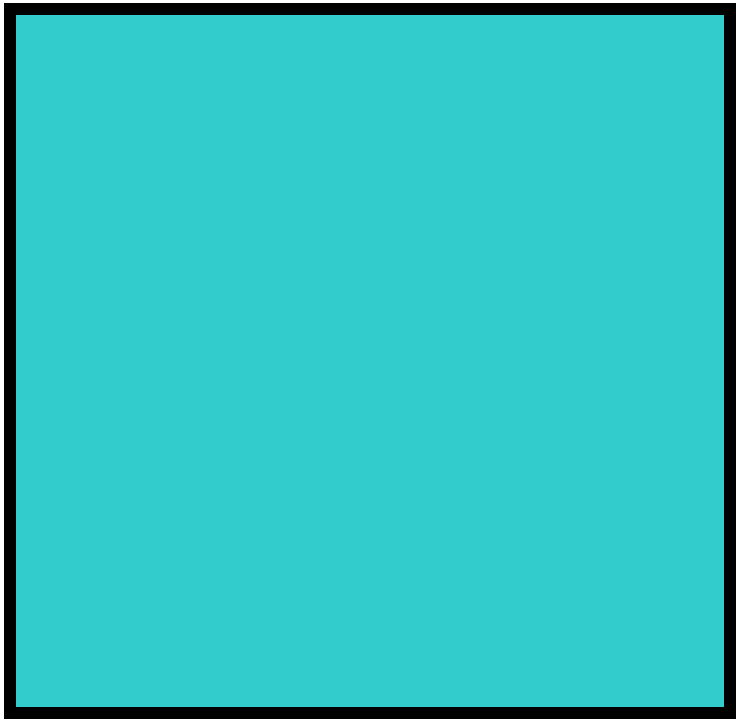

4,5 дм

Правильный ответ: ?

Закрыть