Математика

Сьогодн
15.02.2023

Урок
№ 72

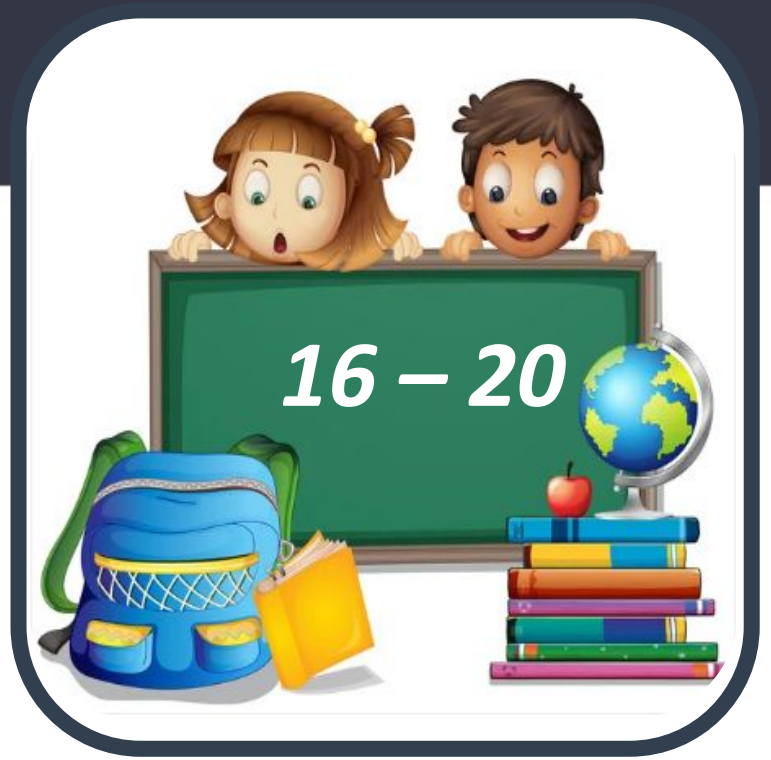

Числа 16-20. Утворення, запис, читання чисел.

Сьогодні
15.02.2023

Лічба одиницями від 1 до 15

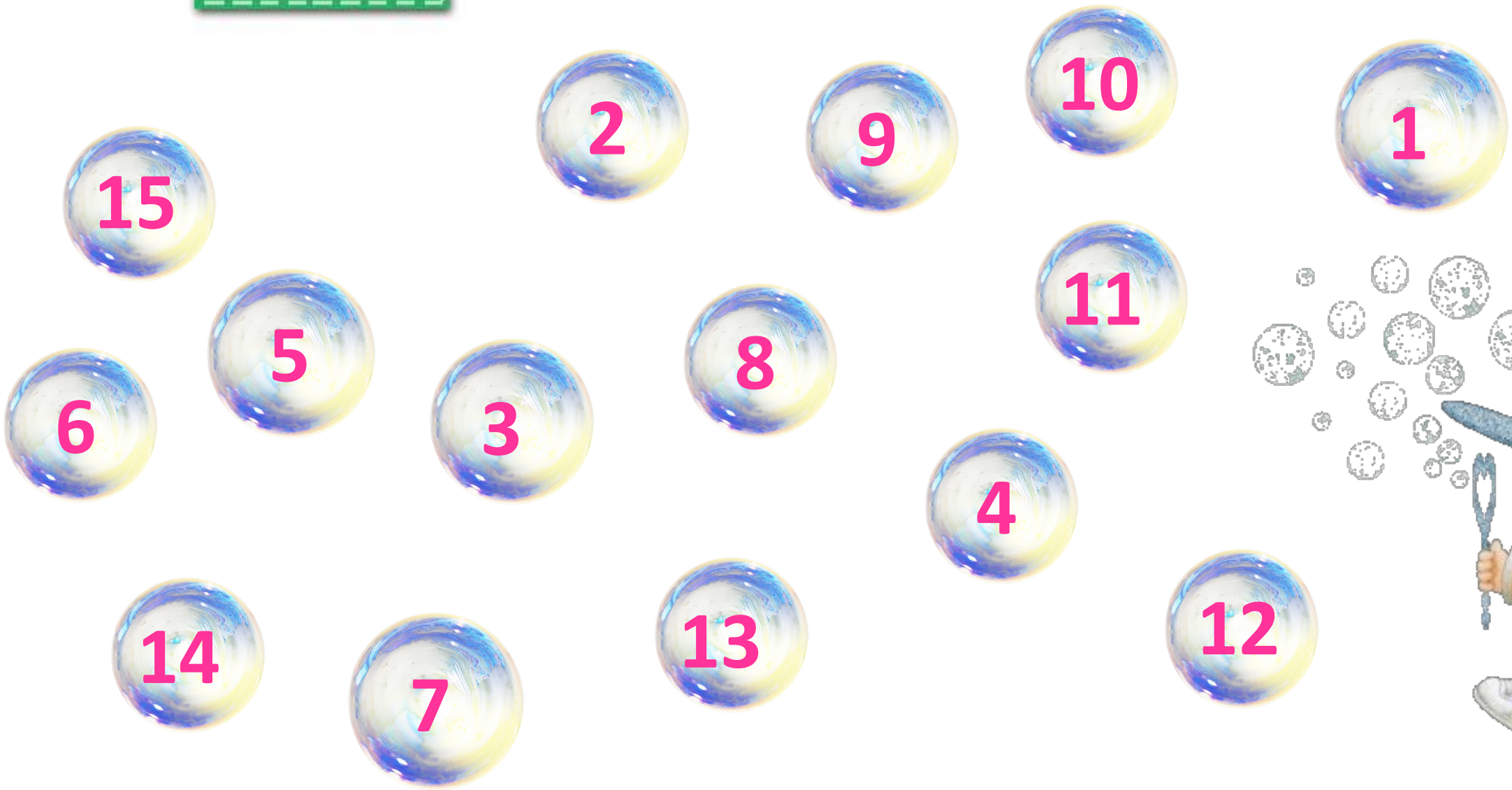

Сьогодні
15.02.2023

Підготовчі вправи. Лічба

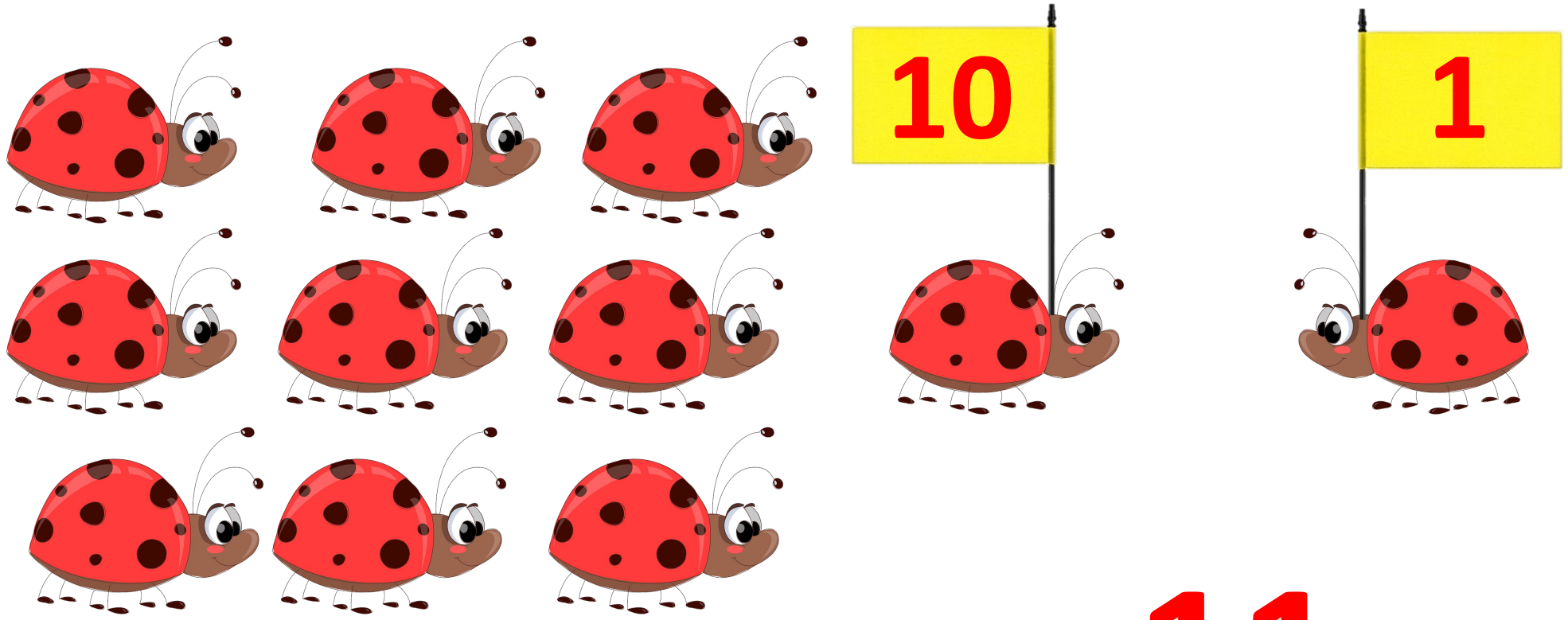

11

Сьогодні
15.02.2023

Підготовчі вправи. Лічба

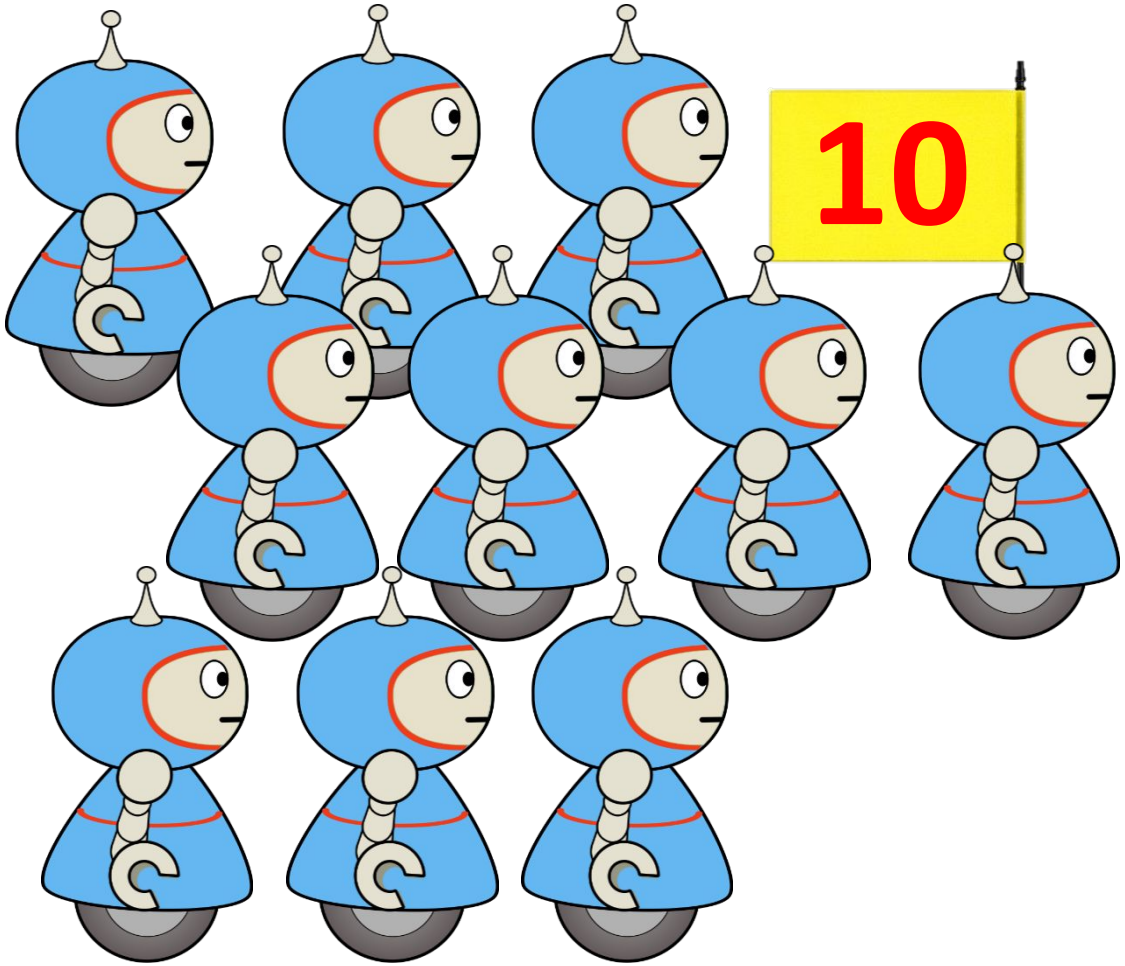

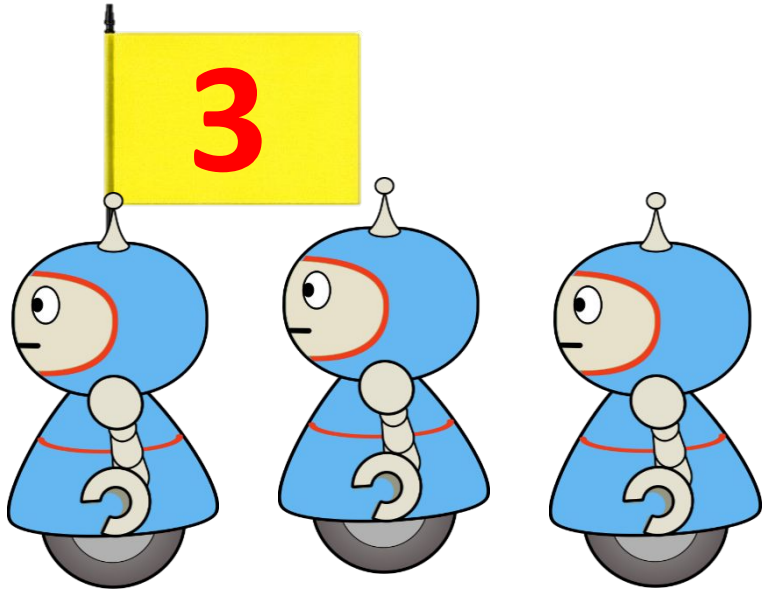

13

Сьогодні
15.02.2023

Підготовчі вправи. Лічба

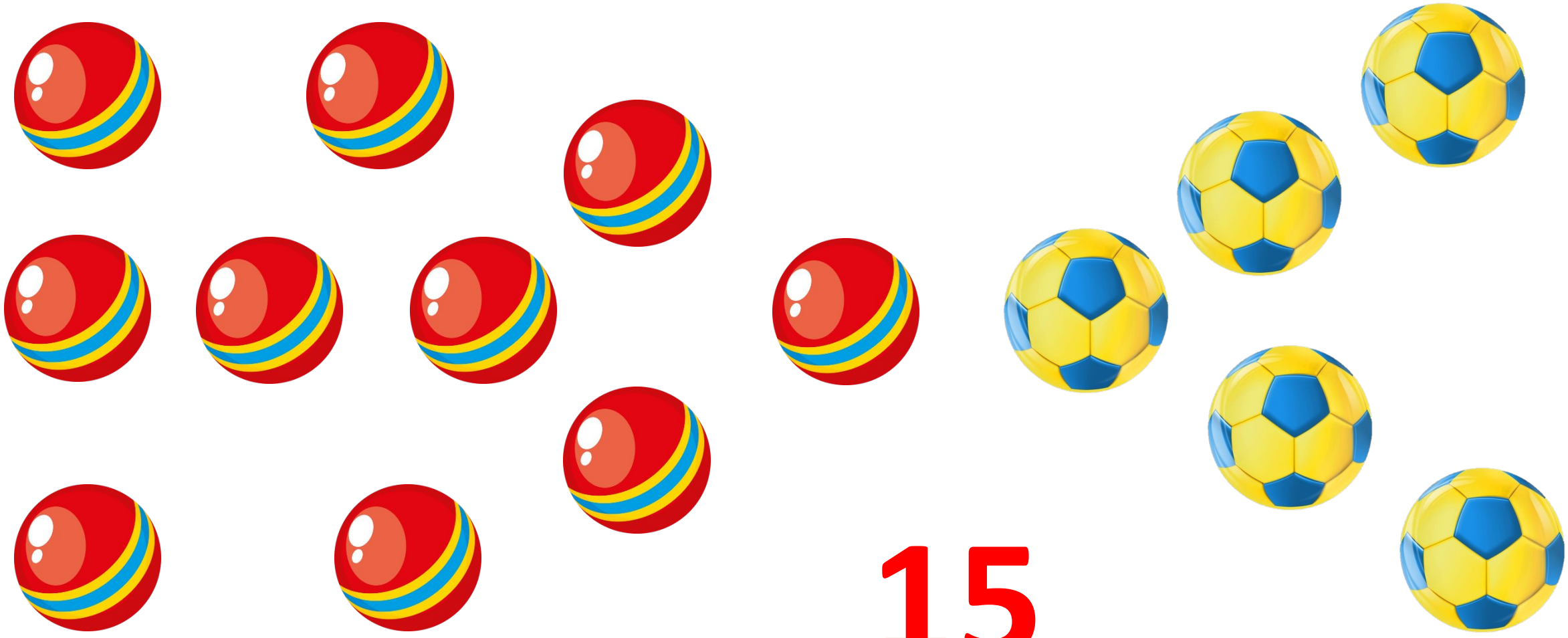

15

Сьогодні
15.02.2023

Робота з демонстраційним матеріалом. Лічба

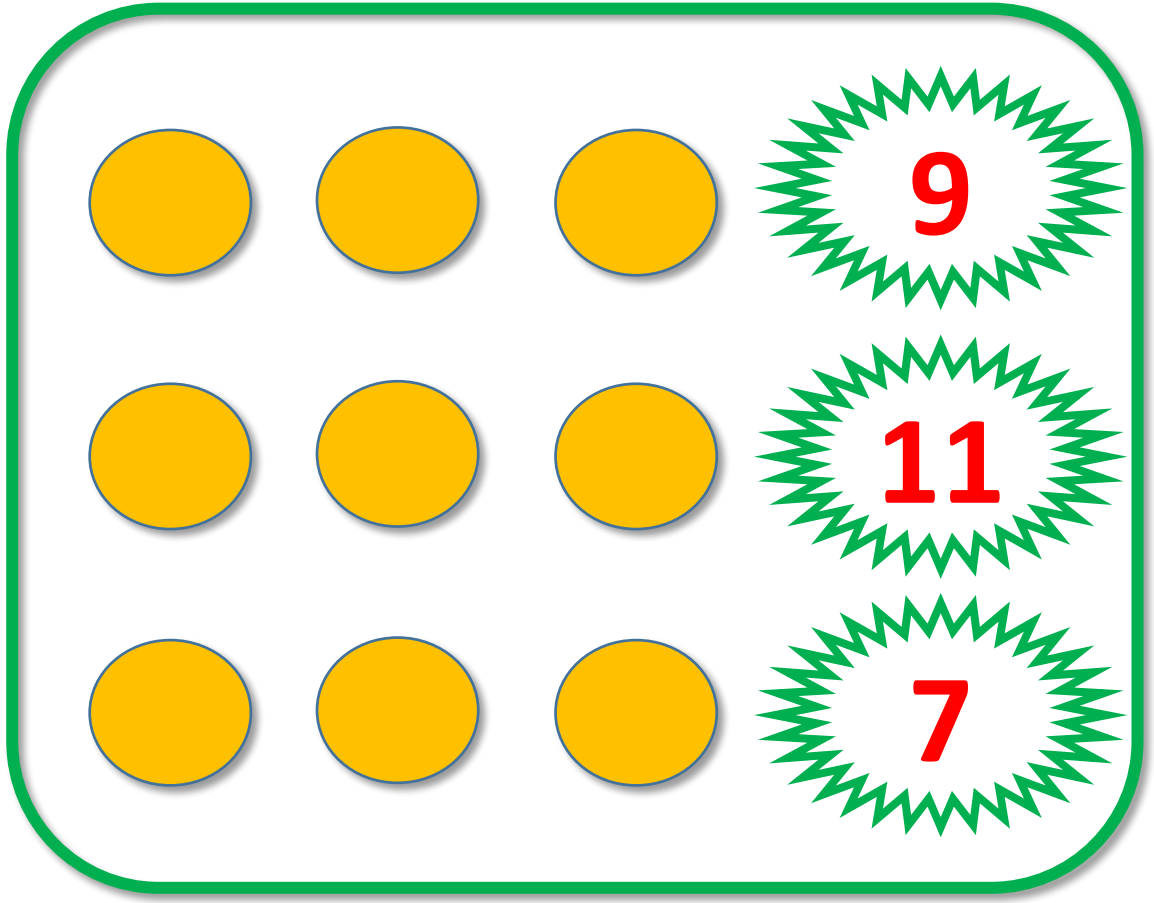

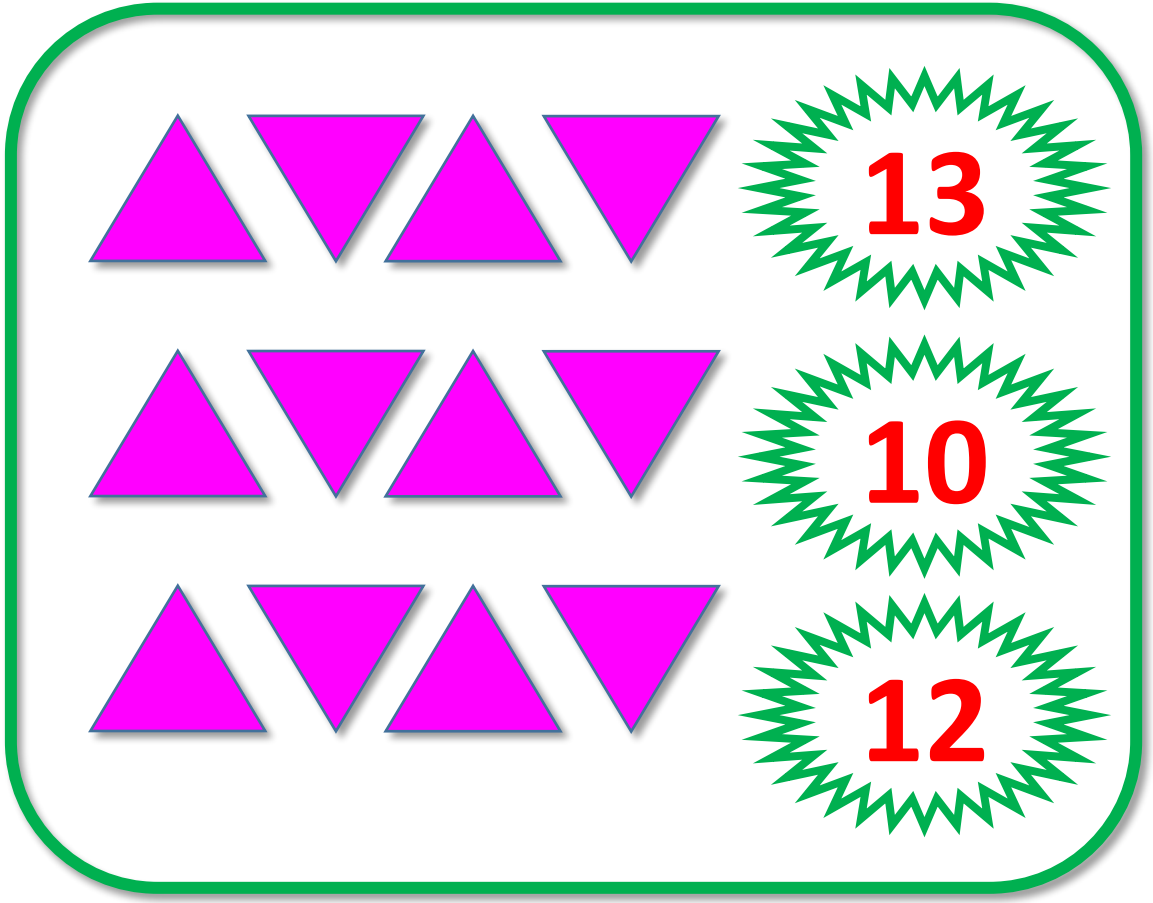

Сьогодні
15.02.2023

Робота з демонстраційним матеріалом. Лічба

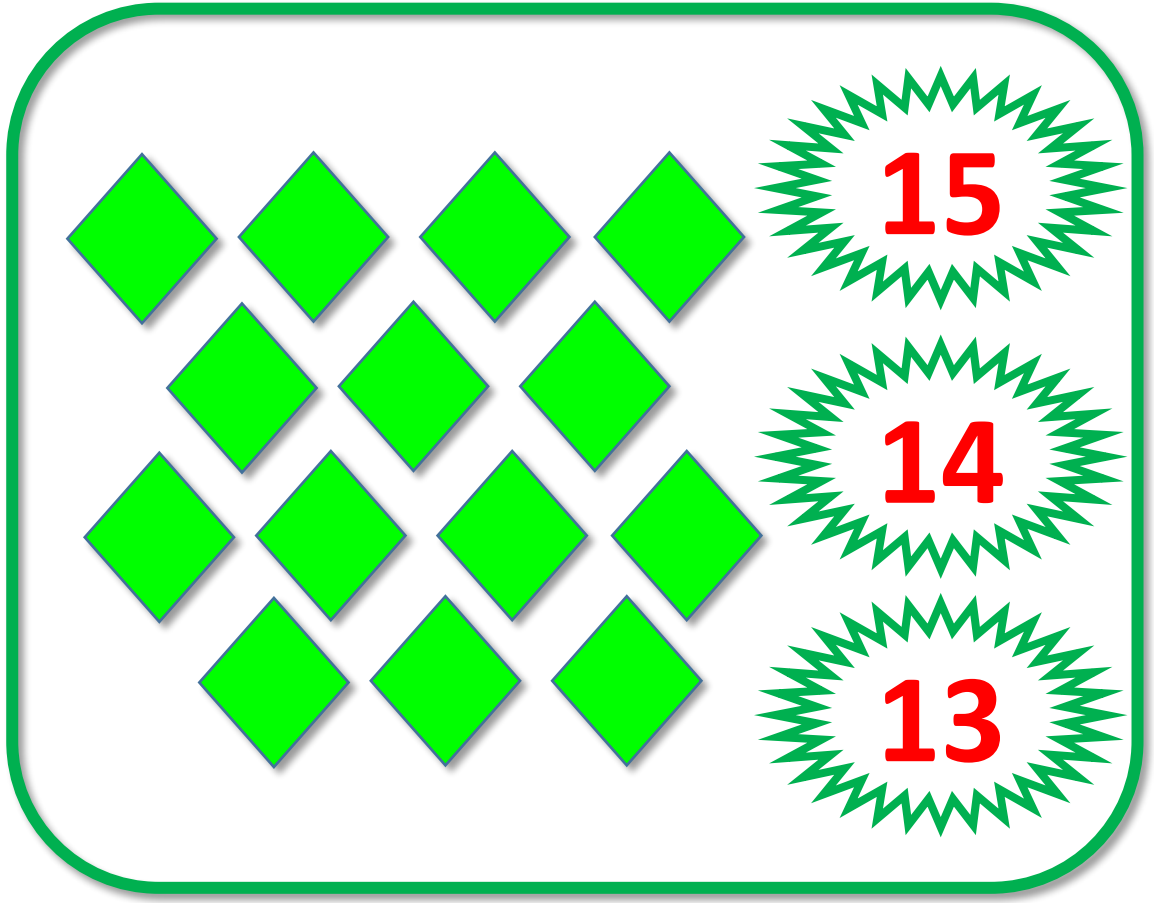

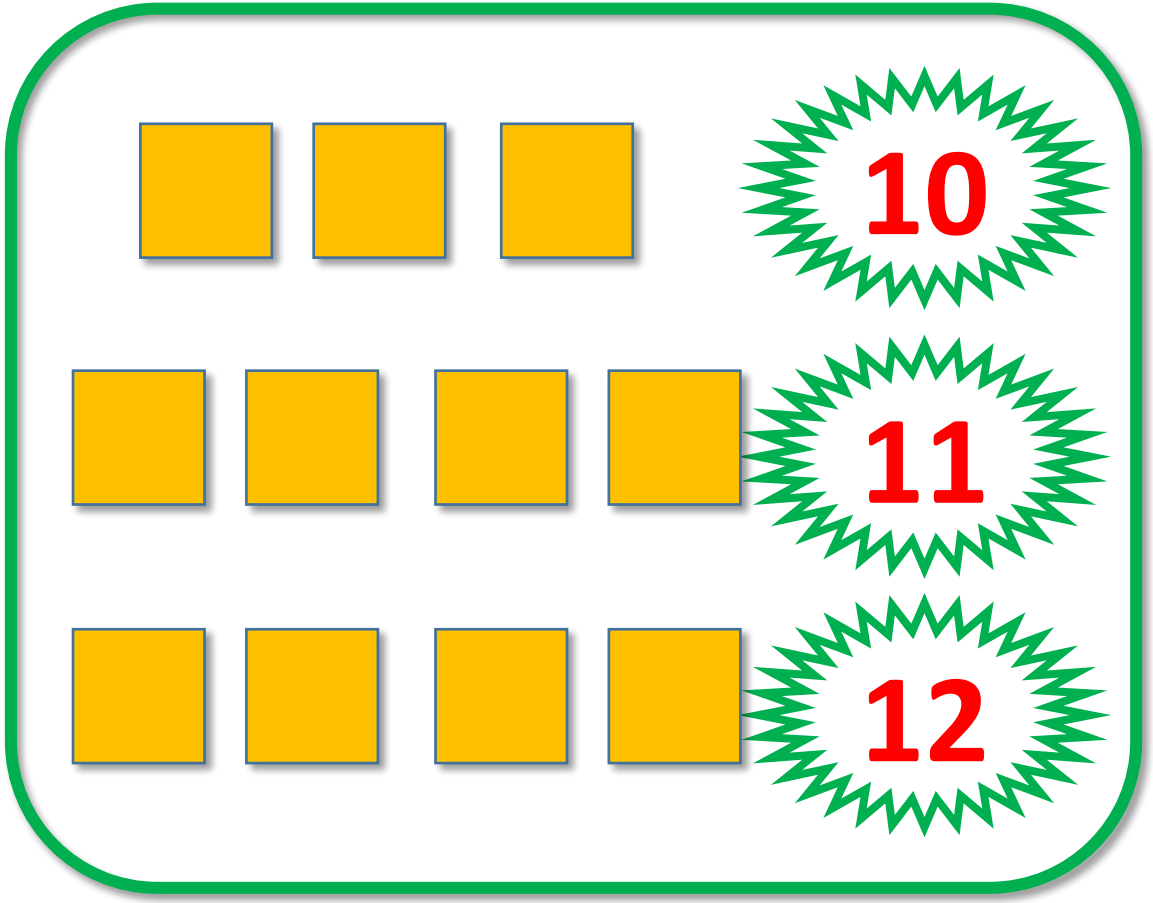

Сьогодні
15.02.2023

Мотивація навчальної діяльності

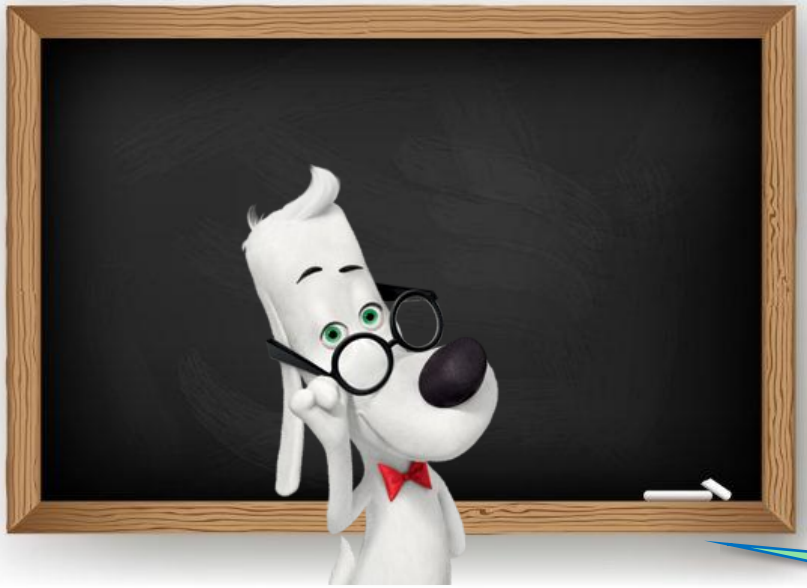

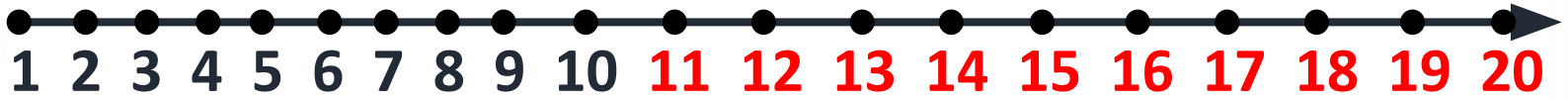

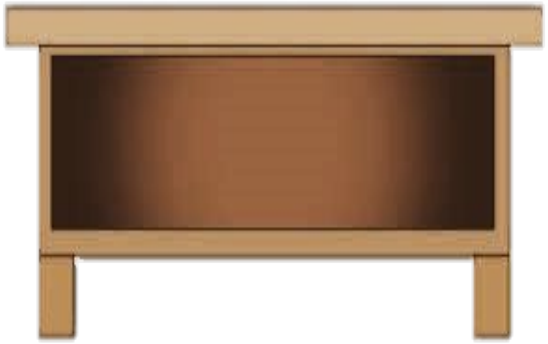

Яке число передує числу 12? Яке число наступне після числа 14? Назвіть «сусідів» числа 13. Яке число знаходиться між числами 11 і 13? Назвіть числа більші за 10, менші за 13. Які числа більші за 12, менші за 15?

Сьогодні
15.02.2023

Робота з підручником. Утворення, запис, читання чисел

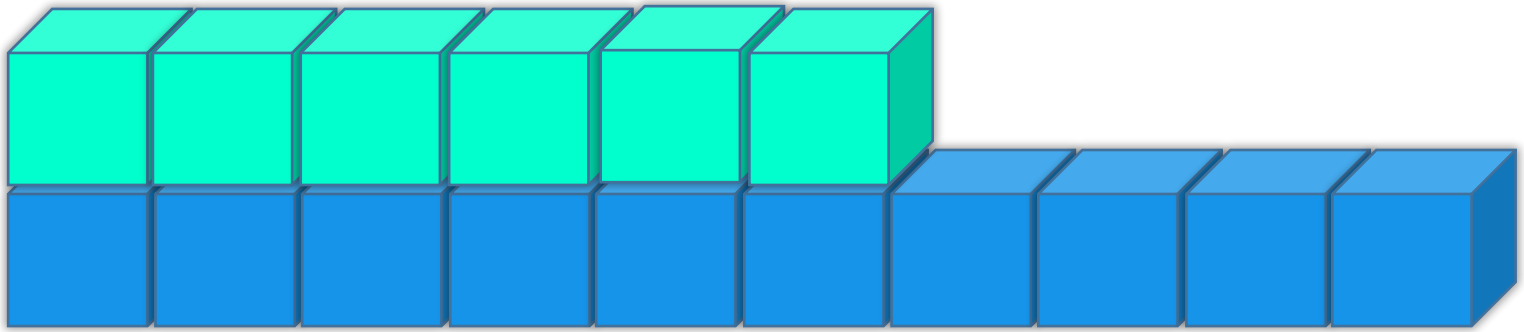

Полічи кубики.
Прочитай назви чисел.

16

Шістнадцять

1	0	+	6

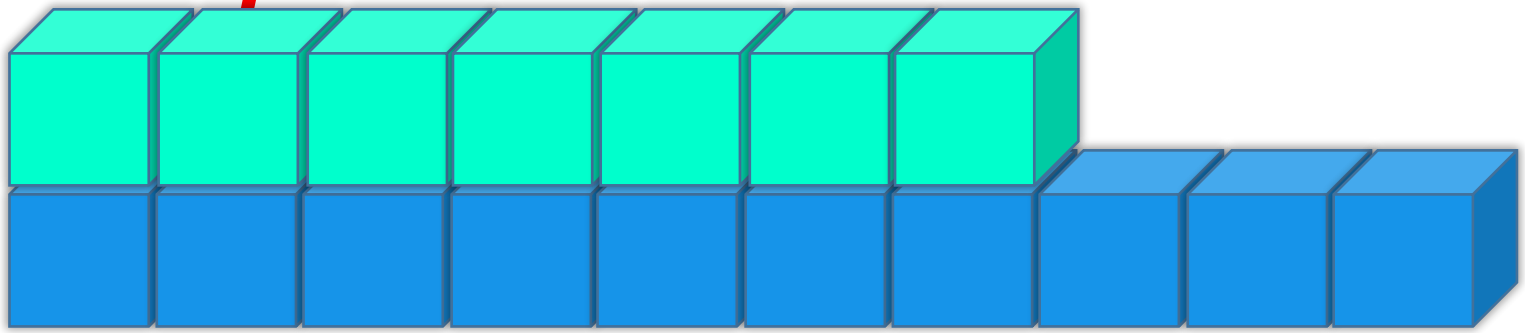

17

Сімнадцять

1	0	+	7

Підручник.
Сторінка
75

Сьогодні
15.02.2023

Робота з підручником. Утворення, запис, читання чисел

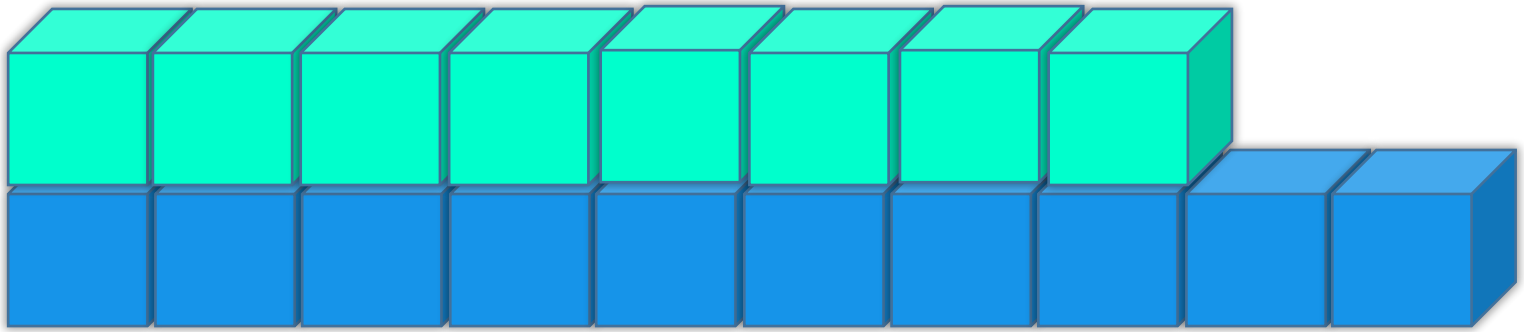

Полічи кубики. Прочитай назви чисел.

18

Вісімнадцять

1	0	+	8

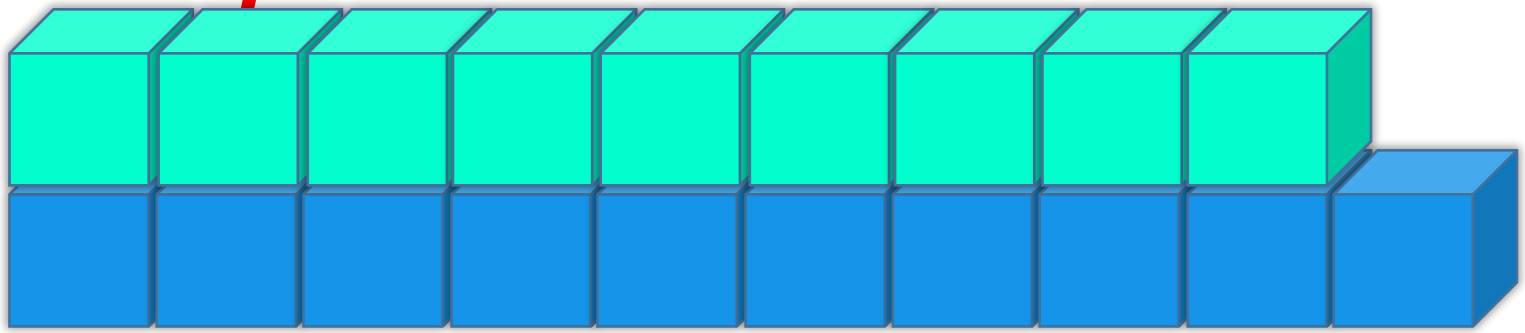

19

Дев'ятнадцять

1	0	+	9

Підручник. Сторінка 75

Сьогодні
15.02.2023

Робота з підручником. Утворення, запис, читання чисел

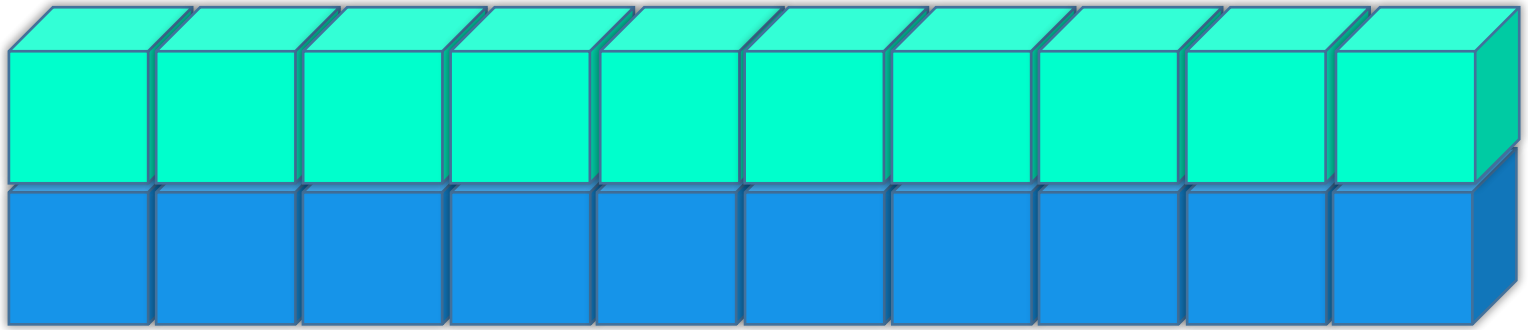

20

Двадцять

1	0	+	1	0

1 2 3 4 5 6 7 8 9 10 11 12 13 14 15 16 17 18 19 20

Підручник.
Сторінка
75

Сьогодні
15.02.2023

Робота у зошиті (сторінка 8).

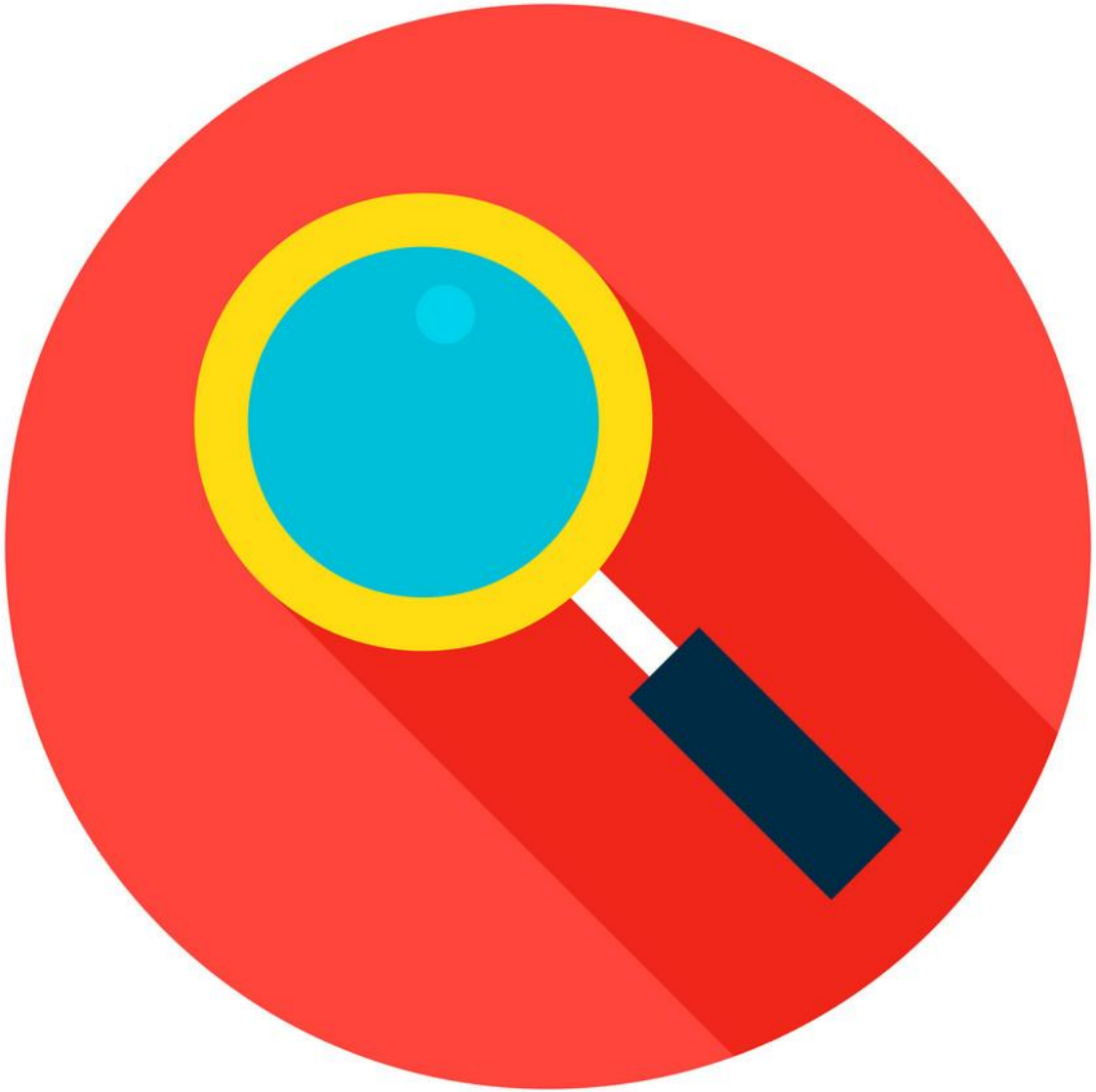

Сьогодні
15.02.2023

Робота в зошиті

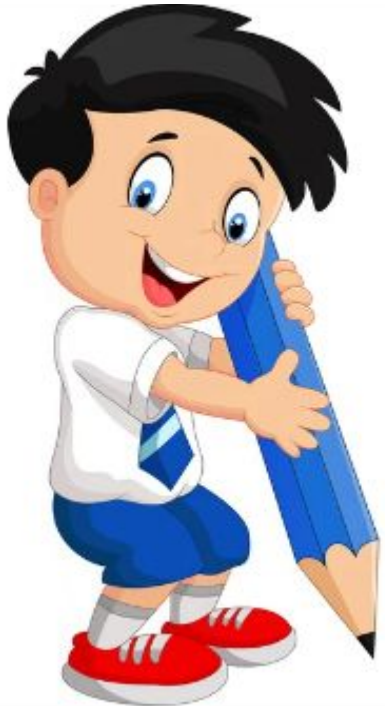

- Зафарбуй клітинки, у яких містяться числа першого десятка, олівцем жовтого кольору, а клітинки, у яких містяться числа другого десятка, -
олівцем зеленого кольору.

1	2	3	4	5	6	7	8	9	10
11	12	13	14	15	16	17	18	19	20

Зошит:
Сторінка
8

Сьогодні
15.02.2023

Робота у зошиті

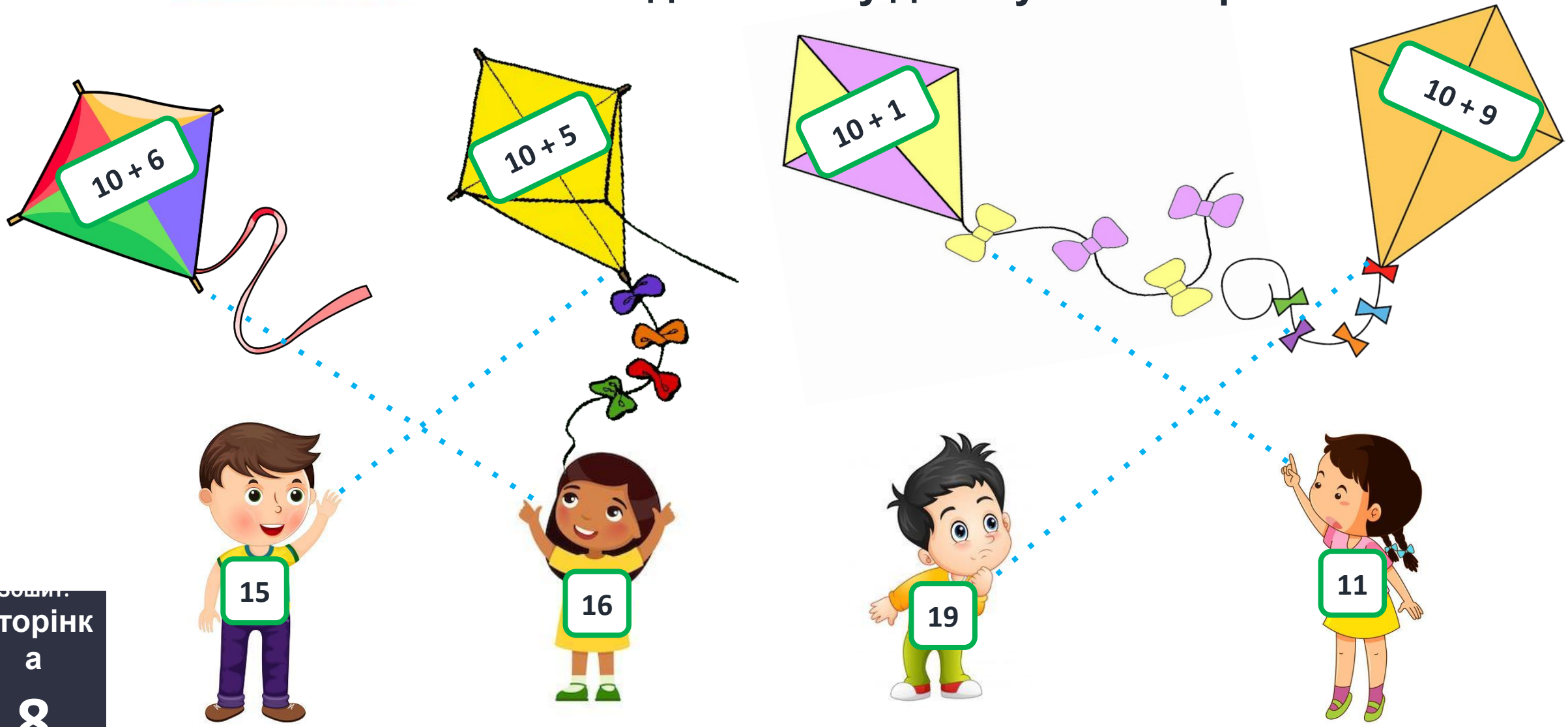

- З'єднай кожну дитину з її повітряним змієм.

Зошит:
Сторінка
8

Сьогодні
15.02.2023

Робота в зошиті

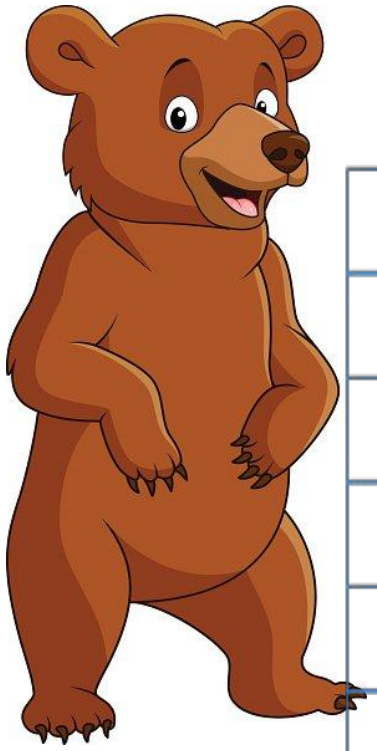

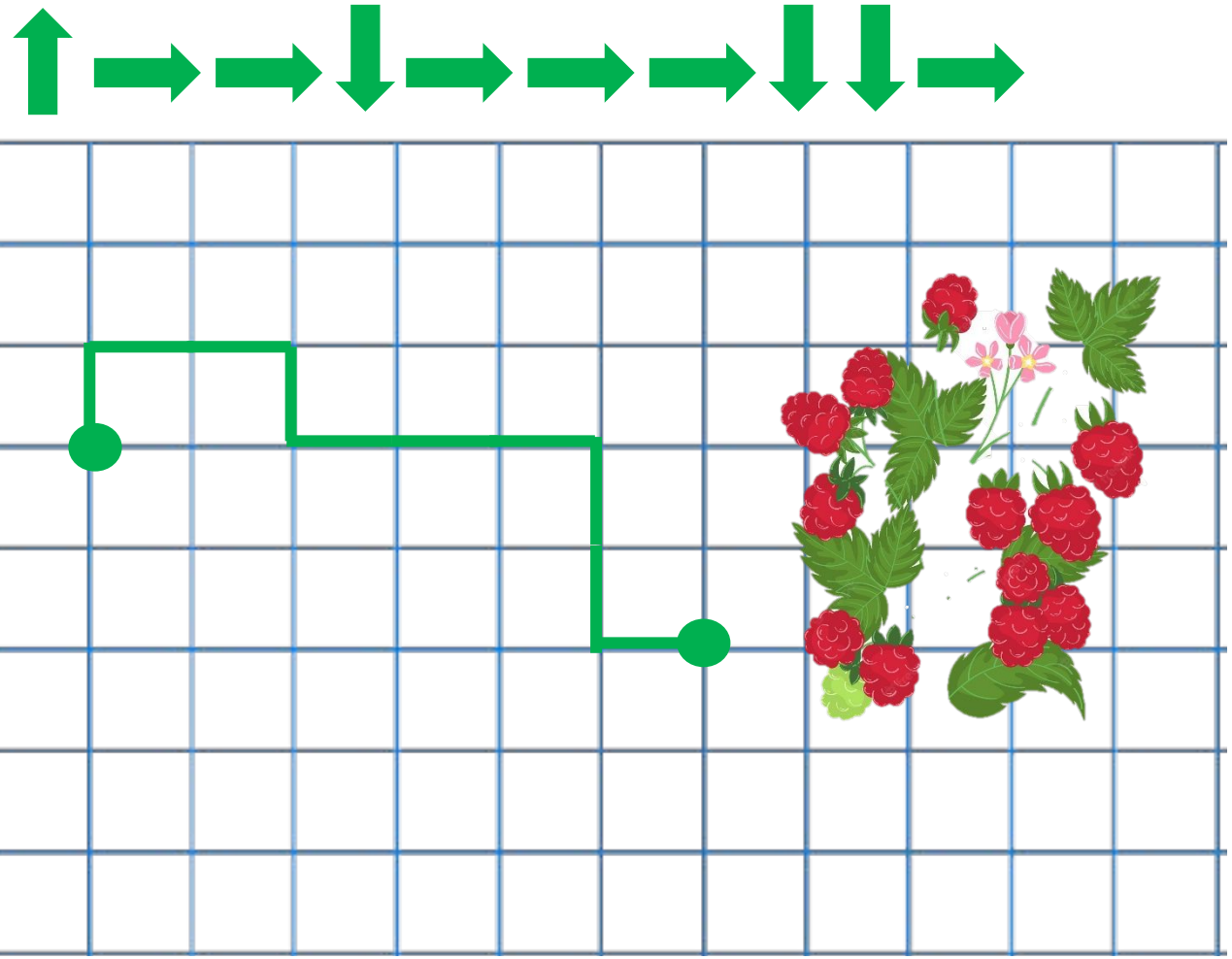

- Перевір, чи поласує ведмідь малиною, якщо буде рухатися вказаним маршрутом.

Зошит:
Сторінка
8

Сьогодні
15.02.2023

Рефлексія. Вправа «Веселка»

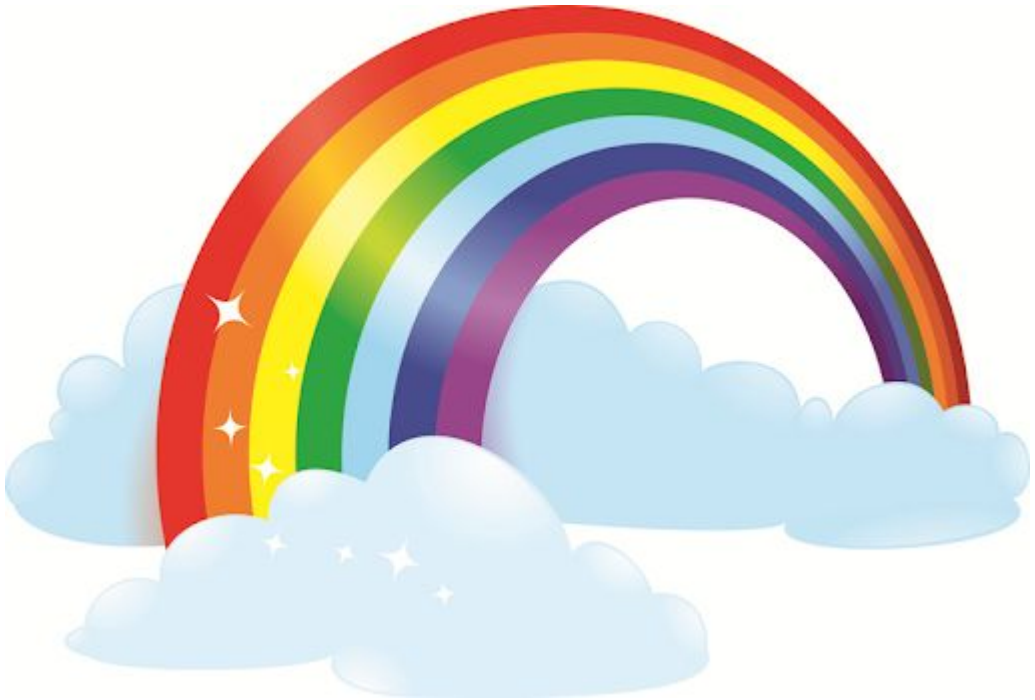

Я не міг, не хотів це робити.

Я це робив, але не вдалося.

Я це робив із допомогою.

Я це робив, хоча були помилки.

Я це робив, але не відразу.

Я це зробив.

Це було дуже просто!